Как называется остров, показанный на карте?

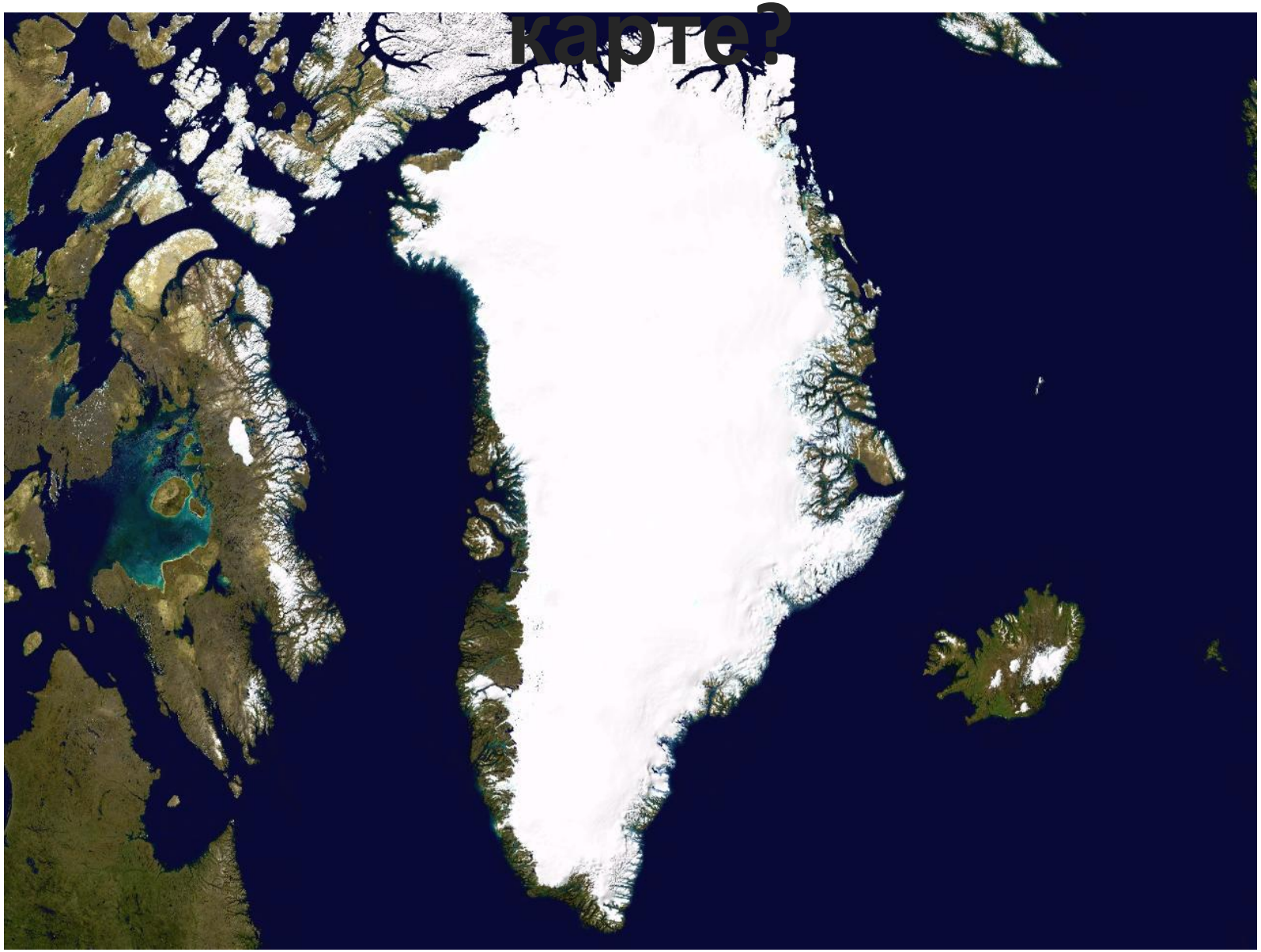

Расставьте континенты в порядке убывания их размеров

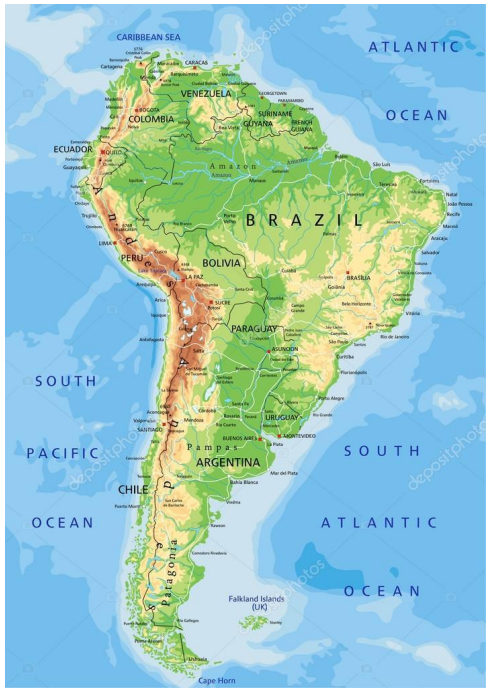

1

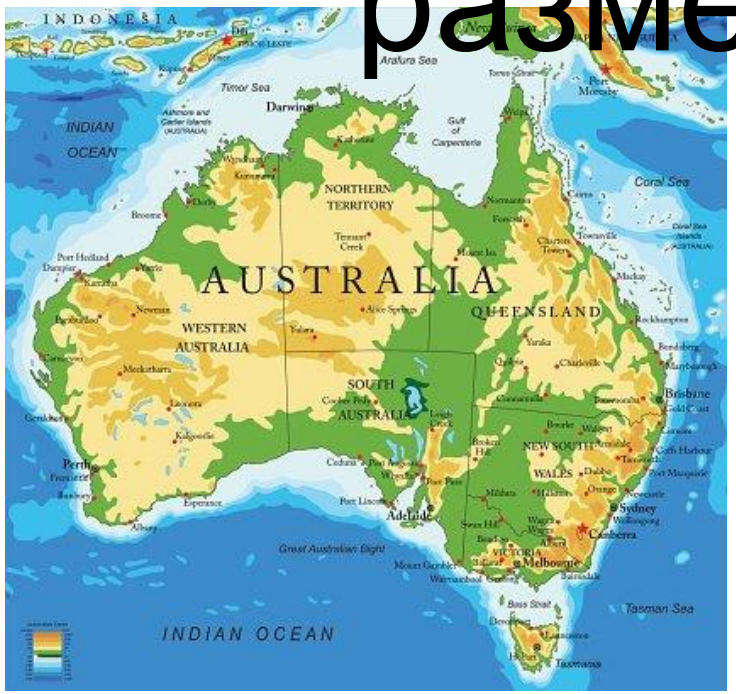

2

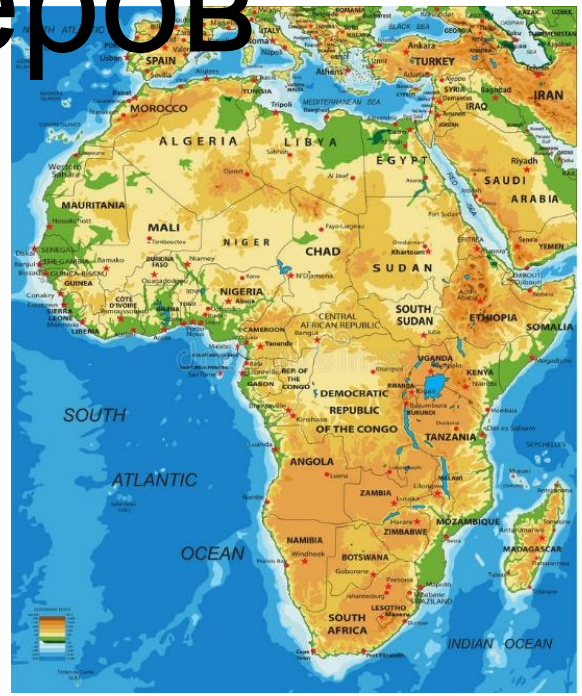

3

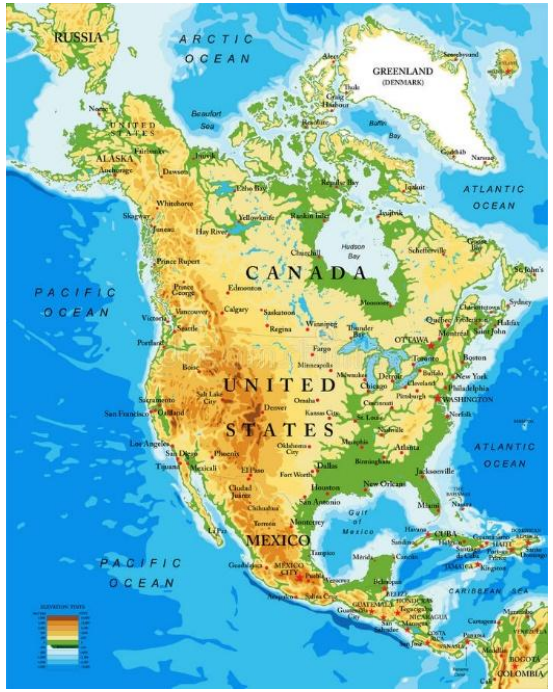

4

«Географические» цифры:

8848 м –
11022 м –
40 000 км –

Назовите континенты, где находятся эти горы:

Кордильеры –
Кавказ –
Гималаи –
Анды –
Альпы –
Урал –

Расставьте океаны в порядке убывания их размеров

1

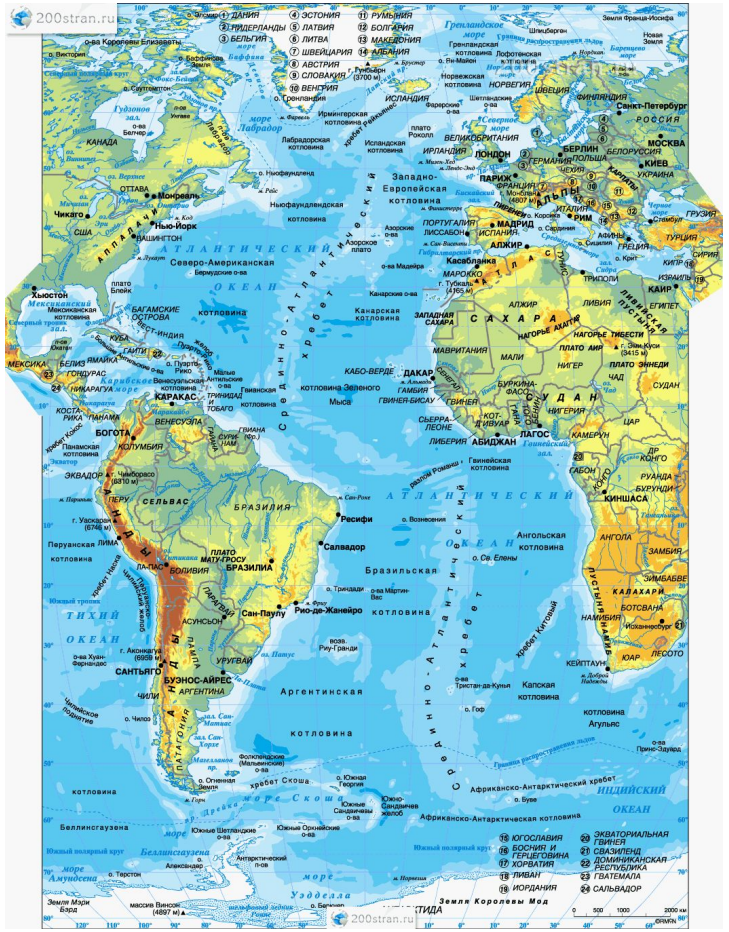
АТЛАНТИЧЕСКИЙ ОКЕАН
Северо-Американская котловина
Западно-Европейская котловина
Бразильская котловина
Аргентинская котловина
Африканско-Антарктическая котловина
Африканско-Антарктический хребет
Срединно-Атлантический хребет
Африка
Европа
Азия
Индия
Бразилия
Аргентина
Канада
США
Мексика
Колумбия
Перу
Чили
Боливия
Парагвай
Уругвай
Гвиана
Суринам
Гренландия
Исландия
Ирландия
Великобритания
Франция
Испания
Португалия
Марокко
Алжир
Ливия
Египет
Судан
Чад
Нигерия
Гана
Кот-д'Ивуар
Конго
Ангола
Намибия
Ботсвана
ЮАР
Лесото
Мозамбик
Танзания
Кения
Уганда
Руанда
Бурунди
Замбия
Зимбабве
Малави
Мадагаскар
Сомали
Эфиопия
Эритрея
Судан
Саудовская Аравия
Оман
Йемен
Иран
Ирак
Сирия
Израиль
Иордания
Турция
Греция
Италия
Германия
Польша
Украина
Беларусь
Россия
Монголия
Китай
Индия
Пакистан
Афганистан
Непал
Бангладеш
Мьянма
Таиланд
Вьетнам
Лаос
Камбоджа
Малайзия
Индонезия
Филиппины
Австралия
Новая Зеландия
Папуа-Новая Гвинея
Фиджи
Самоа
Тонга
Вануату
Соломоновы Острова
Новая Каледония
Французская Полинезия
Острова Кука
Острова Самоа
Острова Гилберта
Острова Маршалловы
Острова Марианские
Острова Каролинские
Острова Маврикий
Острова Реюньон
Острова Мальдивские
Острова Сейшельские
Острова Коморские
Острова Маврикий
Острова Кергелен
Острова Принс-Эдуард
Острова Крозе
Острова Тристан-да-Кунья
Острова Фолклендские
Острова Кокосовые
Острова Рождества
Острова Маврикий
Острова Новая Земля
Острова Шпицберген
Острова Исландия
Острова Ирландия
Острова Великобритания
Острова Сицилия
Острова Крит
Острова Кипр
Острова Сардиния
Острова Корсика
Острова Мальдивские
Острова Шри-Ланка
Острова Сейшельские
Острова Коморские
Острова Маврикий
Острова Реюньон

Назовите направления света

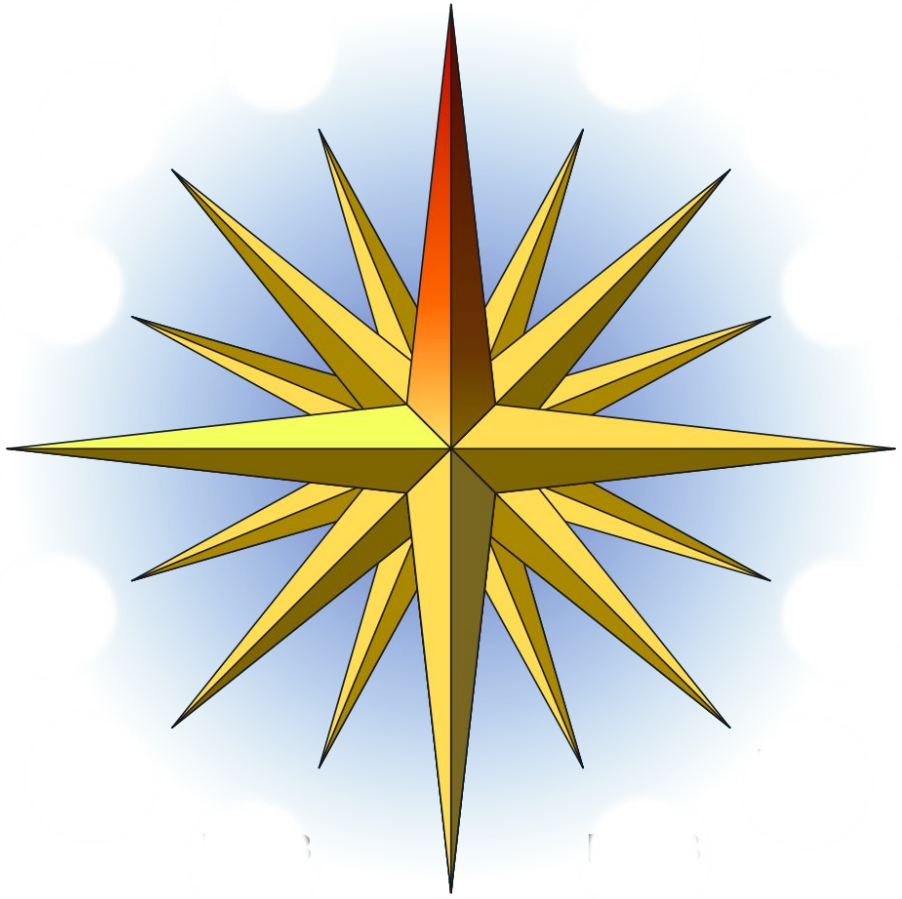

Отгадайте три загадки!

Он плывёт, блестя на солнце
Этот остров ледяной,
Он большой, и не качнётся
Даже сильною волной

У той немаленькой горы
Характер тихий до поры.
Но может так случиться –
Взорвётся, задымится!

Давай-ка слово назовём:
Большой природный водоём,
Что заперт прочно берегами.
Ответ мы точно знаем с

Название линий планеты!

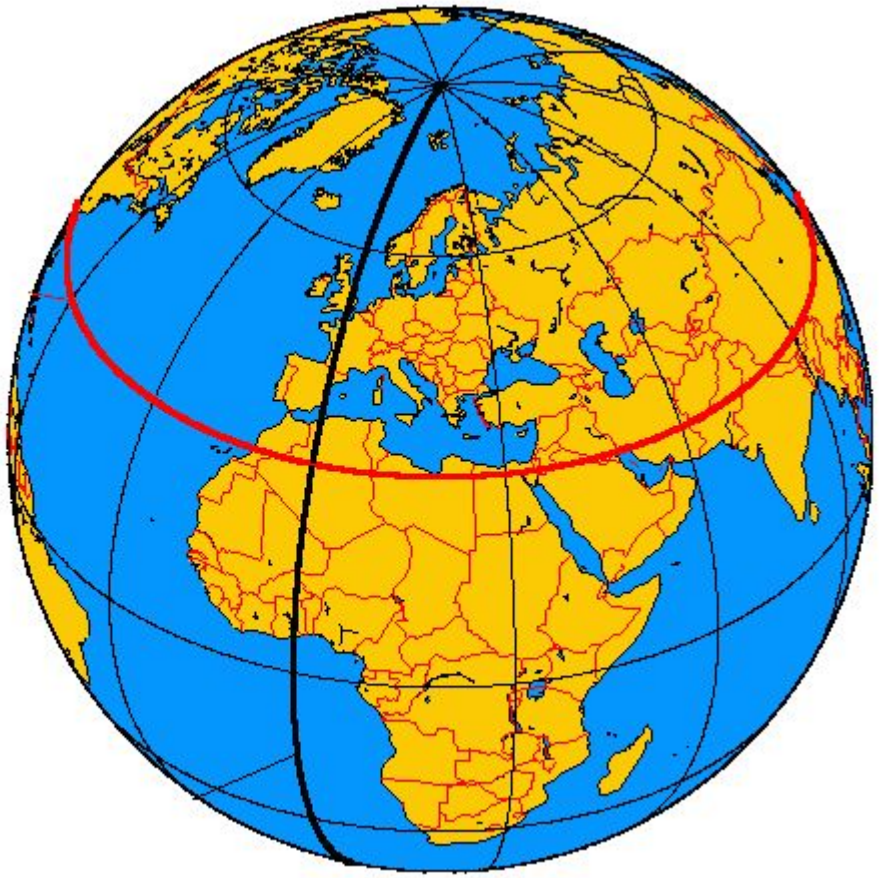