Современный урок математики в свете ФГОС

Учитель: Пятницкая С.Б.

Лицей №273.

Методологической основой ФГОС является системно-деятельностный подход, который нацелен на развитие личности, формирование гражданской идентичности. Системно-деятельностный подход позволяет выделить основные результаты обучения и воспитания в контексте ключевых задач и универсальных учебных действий, которыми должны владеть учащиеся.

Работа в группах на этапе урока по закреплению учащимися предметных знаний может быть организована в форме **учебного практико-ориентированного проекта**.

Этап **рефлексии** на уроке при правильной его организации способствует формированию умения **анализировать деятельности** на уроке (свою, одноклассника, класса). В конце урока учащиеся отвечают на вопросы (тема урока, виды деятельности определяют содержание вопросов), в конце каждой главы подведены **Итоги**, что позволяет каждому учащемуся в случае необходимости восполнить пробелы в своих знаниях и закрепить пройденный материал.

Проектируя любой урок, в том числе и комбинированного типа, направленный на формирование у учащихся универсальных учебных действий, необходимо максимально использовать возможности главного **средства обучения – учебника**. Учебник в школе был и пока остаётся основным источником знаний.

Тема :
«Деление на десятичную дробь»

5 класс.

Решение уравнений.

$9x+3,9=31,8$ $(y+4,5):7=1,2$ $(y-1,8):8=0,7$

Проверь!

$9x+3,9=31,8$

$9x=31,8-3,9$

$9x=27,9$

$X=27,9:9$

$X=3,1$

Ответ: 3,1.

$(y+4,5):7=1,2$

$y+4,5=1,2\cdot 7$

$y+4,5=8.4$

$y=8,4-4,5$

$y=3,9$

Ответ: 3,9.

$(y-1,8):8=0,7$

$y-1,8=0,7\cdot 8$

$y-1,8=5.6$

$y=5,6+1,8$

$y=7,4$

Ответ: 7,4.

Задача.

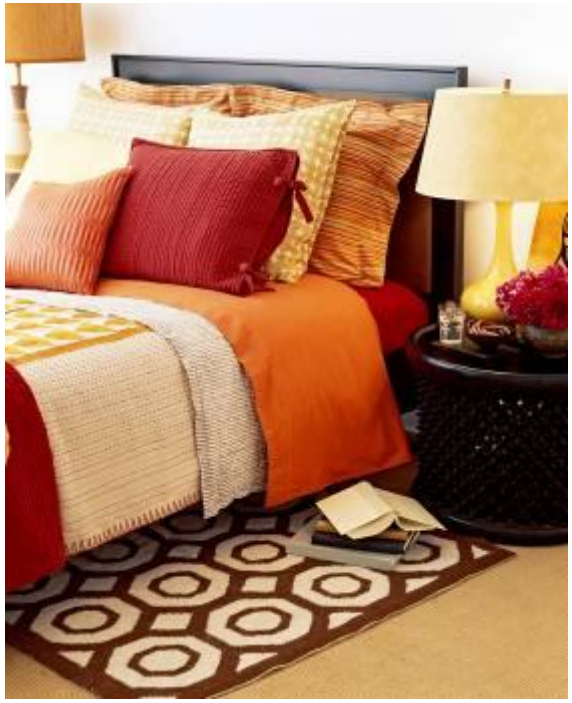

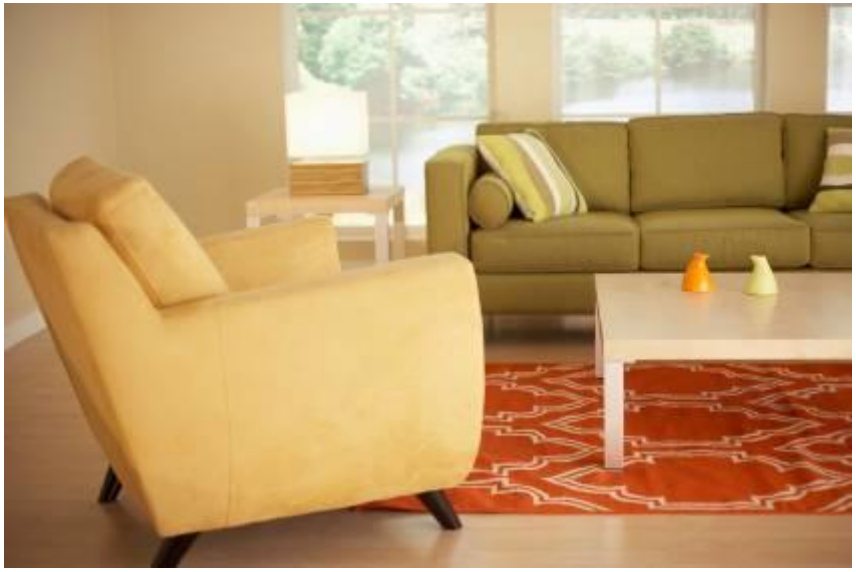

Дом имеет площадь 25,2 м². Ниф – Ниф занял комнату, площадь которой составляет $\frac{3}{9}$ площади дома, площадь комнаты Нуф – Нуфа составляет $\frac{2}{7}$ площади дома, а Наф – Наф занял комнату площадью 9м². Какова оставшаяся площадь дома?

Ниф-Ниф – $\frac{3}{9}$ **площади дома**

Нуф-Нуф - $\frac{2}{7}$ **площади дома**

Наф-Наф - 9 м²

Осталось - ? м²

25,2 м²

Задача.

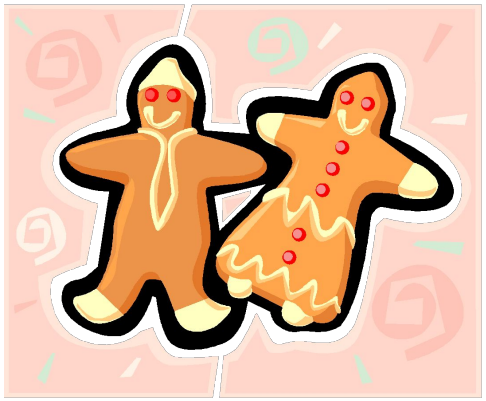

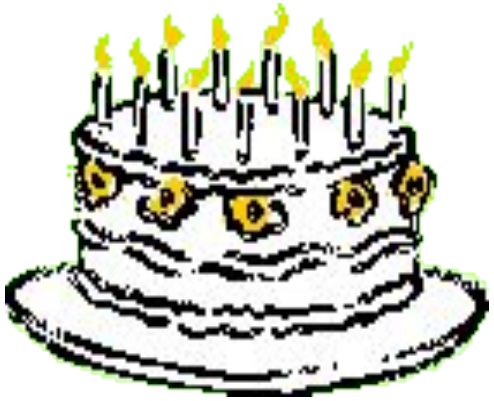

Поросята купили 5 упаковок пряников и 3 торта. Вместе пряники и торт весят 5,1кг. Сколько весит упаковка пряников, если торт весит 0,9кг.

5 упаковок пряников по ? кг

3 торта по 0,9 кг

5,1 кг

Тема :
«Сложение и вычитание десятичных дробей»

5 класс.

Устная проверочная работа

1. Выполнить сложение или вычитание:

Вариант 1

1) 1-0,9= 0,1
2) 5-0,3=4,7
3) 4,7+0,3=5
4) 5,6-0,6= 5
5) 17,8-7=10,8

Вариант 2

1) 1-0,6= 0,4
2) 7-0,4= 6,6
3) 5,6+0,4=6
4) 7,8-0,8= 7
5) 23,5-3,5= 10

Тема :
«Умножение десятичных дробей»

5 класс.

умножение десятичных дробей

Умножаем

как(___ ?

_____) запятой

_____ ? _

```
  . 1, 2 3
      4,2
  ---------
+   2 4 6
    4 9 2
  ---------
    5 1 6 6
```

умножение десятичных дробей

Умножаем как (натуральные числа), отделить запятой (справа налево столько цифр, сколько их после запятой в обоих множителях.)

```
  . 1, 2 3
        4,2
  ---------
+   2 4 6
    4 9 2
  ---------
  5,1 6 6
```

1.

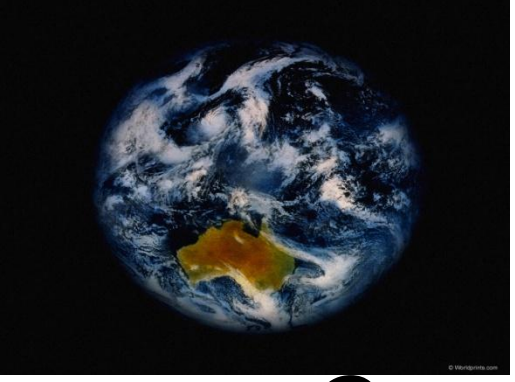

Сколько цифр после запятой будет в произведении

а) $3,125 \times 12$

б) $6,03 \times 27$

в) $180 \times 0,317$

г) $83478 \times 1,2$

1. Сколько цифр после запятой будет в произведении

а) $3,125 \times 12$

б) $6,03 \times 27$

в) $180 \times 0,317$

г) $83478 \times 1,2$

Задача.

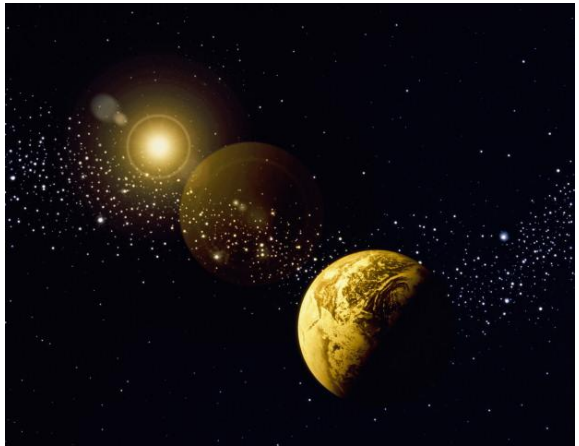

Скорость движения Марса вокруг Солнца 21,1 км/с, а скорость Земли в 1,5 км/с больше. Какой путь пройдёт каждая из планет за 6,7 с?

РЕШЕНИЕ:

1) 21,1·1,5=31,65(км)-скорость Земли
2) 21,1·6,7=141,37(км)-пройдёт Марс
3) 31,65·6,7=212,055(км)-пройдёт Земля

Ответ: 141,37км; 212,055км.

Выполнить умножение:

Вариант 1

1. Сколько цифр после запятой будет в произведении

а) 3, 125 × 12 б) 6,03 × 27

в) 180 × 0, 317 г) 83478 × 1,2

2. Сколько цифр после запятой будет в произведении

а) 3, 125 × 12 б) 6,03 × 27

в) 180 × 0, 317 г) 83478 × 1,2

3. Сколько цифр после запятой будет в произведении

а) 3, 125 × 12 б) 6,03 × 27

в) 180 × 0, 317 г) 83478 × 1,2

3

0,9

1,5

0,48

10

Вариант 2

1. Сколько цифр после запятой будет в произведении

а) 3, 125 × 12 б) 6,03 × 27

в) 180 × 0, 317 г) 83478 × 1,2

2. Сколько цифр после запятой будет в произведении

а) 3, 125 × 12 б) 6,03 × 27

в) 180 × 0, 317 г) 83478 × 1,2

3. Сколько цифр после запятой будет в произведении

а) 3, 125 × 12 б) 6,03 × 27

в) 180 × 0, 317 г) 83478 × 1,2

7

0,9

1,6

0,52

1

Игра «Отгадай пословицу»

1-я строка пословицы:

1,1 ·0,2; 0,8 ·0,6; 10 ·0,37; 25,6 ·0,1; 1,3 ·0,3; 0,7 ·0,8;

0,785 ·100; 45,3 ·0,1; 2,8 ·0,2; 2,4 ·0,2;

Ключ к 1-ой строке: 0,48 – О 78,5 – Д 2,56 – Н 0,22 – К

0,39 – И

2-я строка пос

0,5 ·0,9; 65,43 3,48 ·0,1;

1,1 ·0,5; 25

Ключ ко 2-ой строке: 0,26 – О 0,55 – М 0,42 – Я 0,45 – Г

0,24 – Л 0,348 – С 2,534 – Е 0,36 – Й 654,3- У

Кончил дело, гуляй смело!

Тема :
«Правильные и неправильные дроби»

5 класс.

Проверь свои знания.

1.Я помню, что правильной дробью называют …

2.Я знаю, что правильная дробь всегда … единицы.

3. Отмечаю знаком ٧ правильные дроби.

$\frac{3}{100}$ $\frac{100}{3}$ $\frac{5}{5}$ $\frac{4}{10}$ $\frac{14}{24}$ $\frac{3}{2}$ $\frac{15}{9}$ $\frac{7}{7}$ $\frac{18}{12}$ $\frac{99}{99}$

4. Подчеркиваю дроби, равные единице.

5. Отмечаю знаком # неправильные дроби.

6. Я думаю, что смогу записать все неправильные дроби с числителем 6.

7. Легко сообразить, что правильная дробь всегда (больше, меньше) неправильной дроби.

Если ты был внимателен на уроке, то правильно выполнил работу. Проверь свои ответы.

1. Дробь, у которой числитель меньше знаменателя

2. Меньше

$\frac{3}{100}$	$\frac{100}{3}$	$\frac{5}{5}$	$\frac{4}{10}$	$\frac{14}{24}$	$\frac{3}{2}$	$\frac{15}{9}$	$\frac{7}{7}$	$\frac{18}{12}$	$\frac{99}{99}$
√	#	#	√	√	#	#	#	#	#

6. $\frac{6}{1}$ $\frac{6}{2}$ $\frac{6}{3}$ $\frac{6}{4}$ $\frac{6}{5}$ $\frac{6}{6}$

7. Меньше

Вырази свое настроение

- Мне все понятно, у меня все получается!

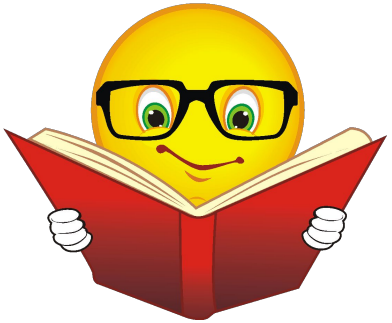

- У меня еще есть ошибки, но я стараюсь!

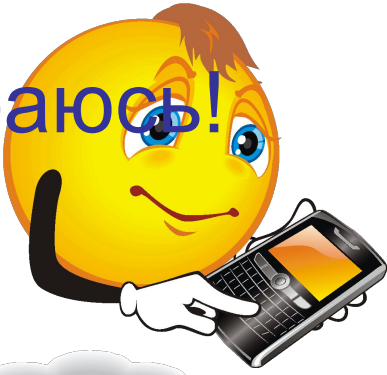

- Я ничего не понимаю,
  у меня ничего не получается!

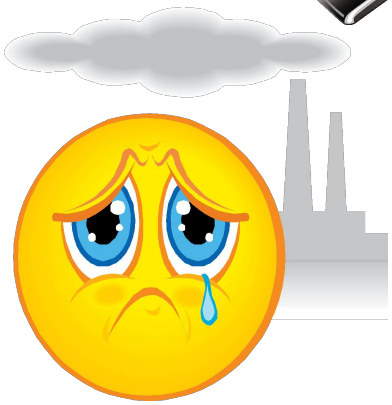