Отрезок. Треугольник. Многоугольники

5 класс

Отрезок

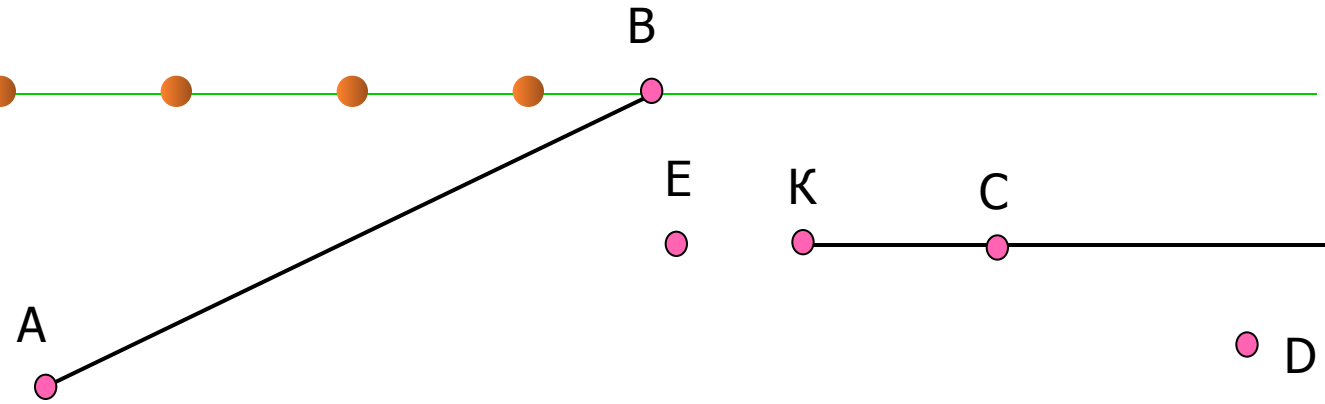

AB или BA - отрезок

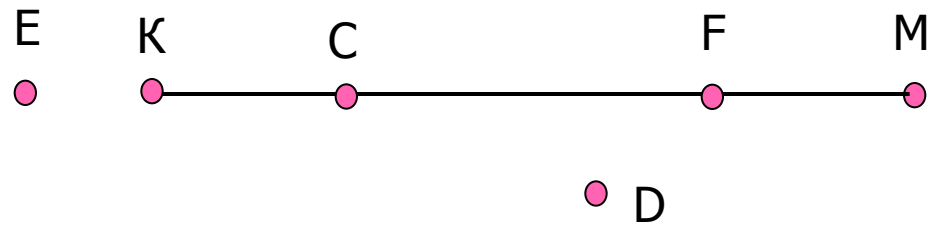

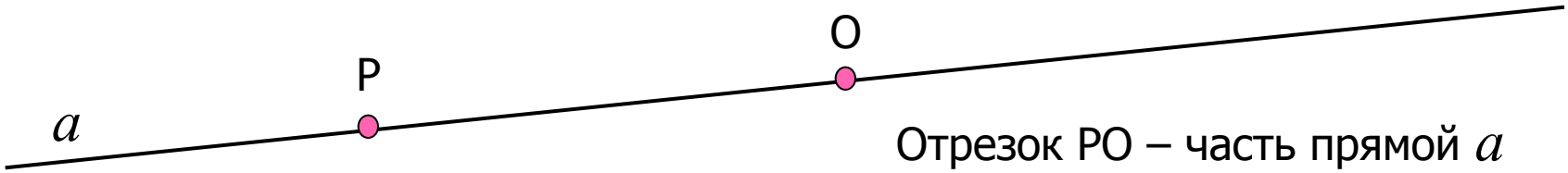

Точки C,F принадлежат отрезку KM

Точки D,E не принадлежат отрезку KM

Отрезок PO – часть прямой a

Треугольник

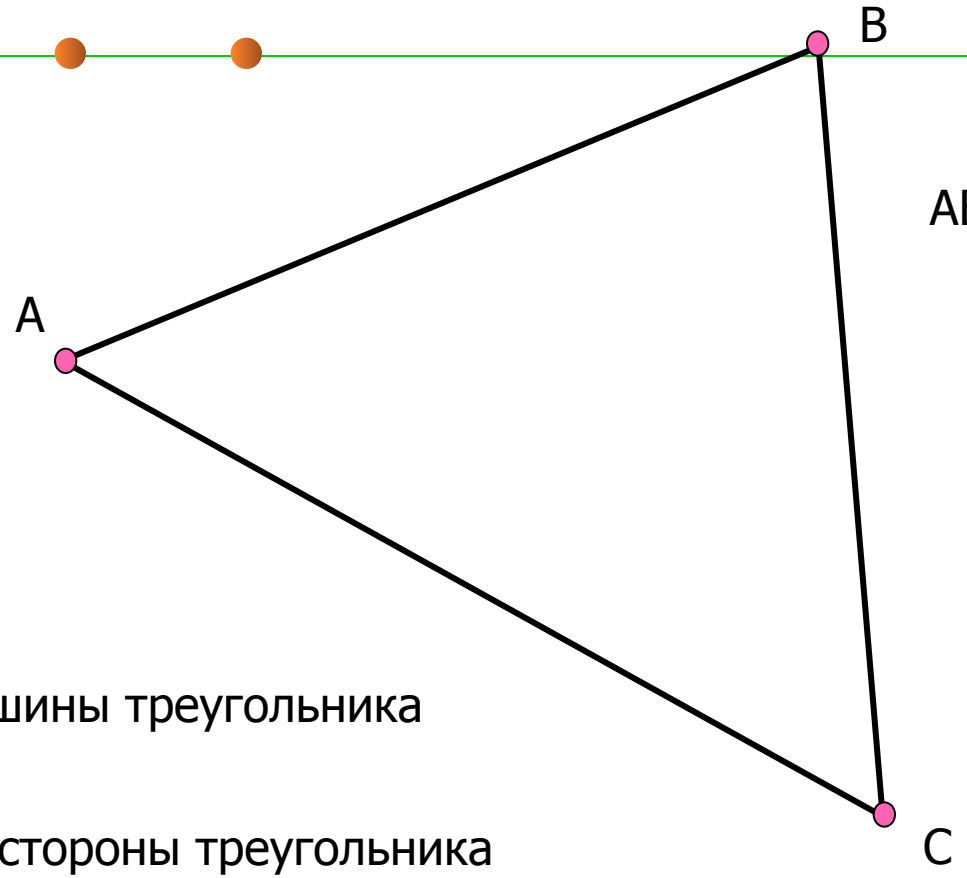

ABC - треугольник

A, B, C – вершины треугольника

AB, BC, AC – стороны треугольника

Многоугольники

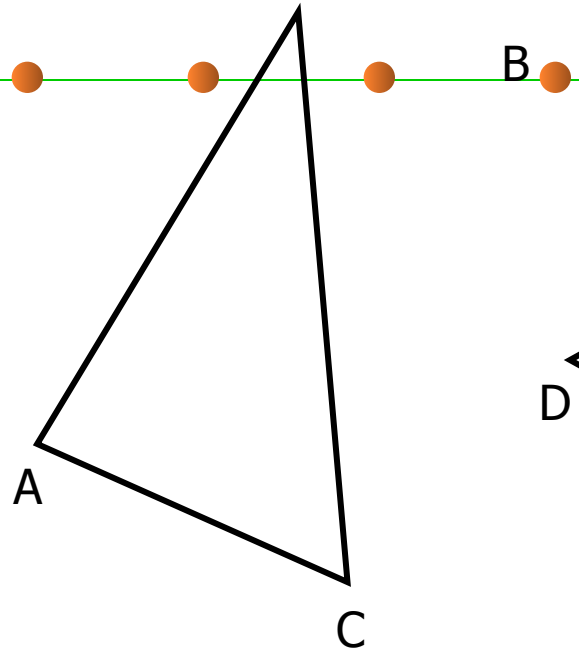

Треугольник

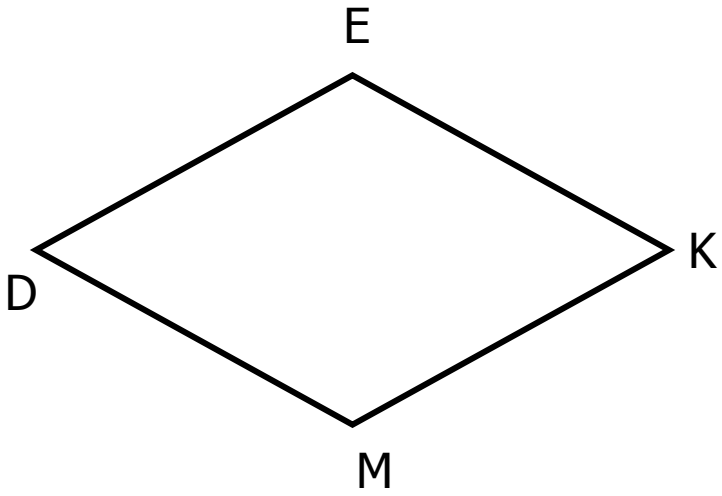

Четырехугольник

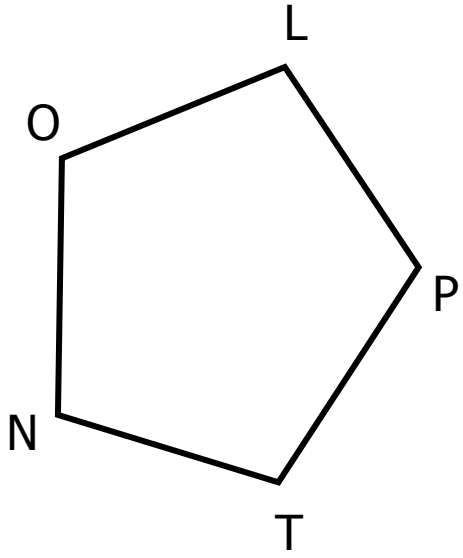

Пятиугольник

Определите, какие из точек лежат на отрезке АВ, а какие не лежат и запишите в тетрадь.

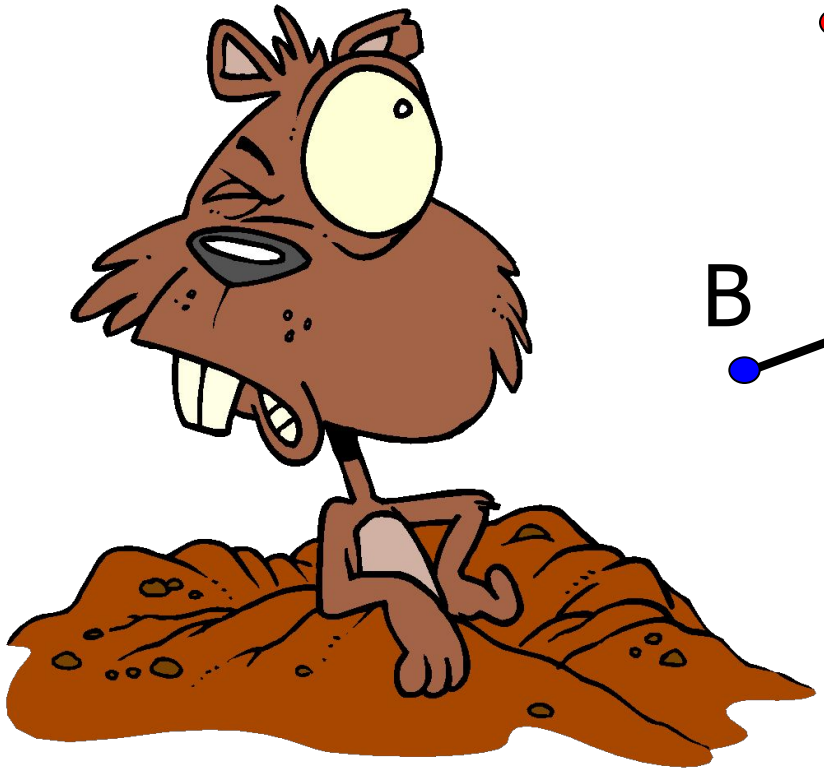

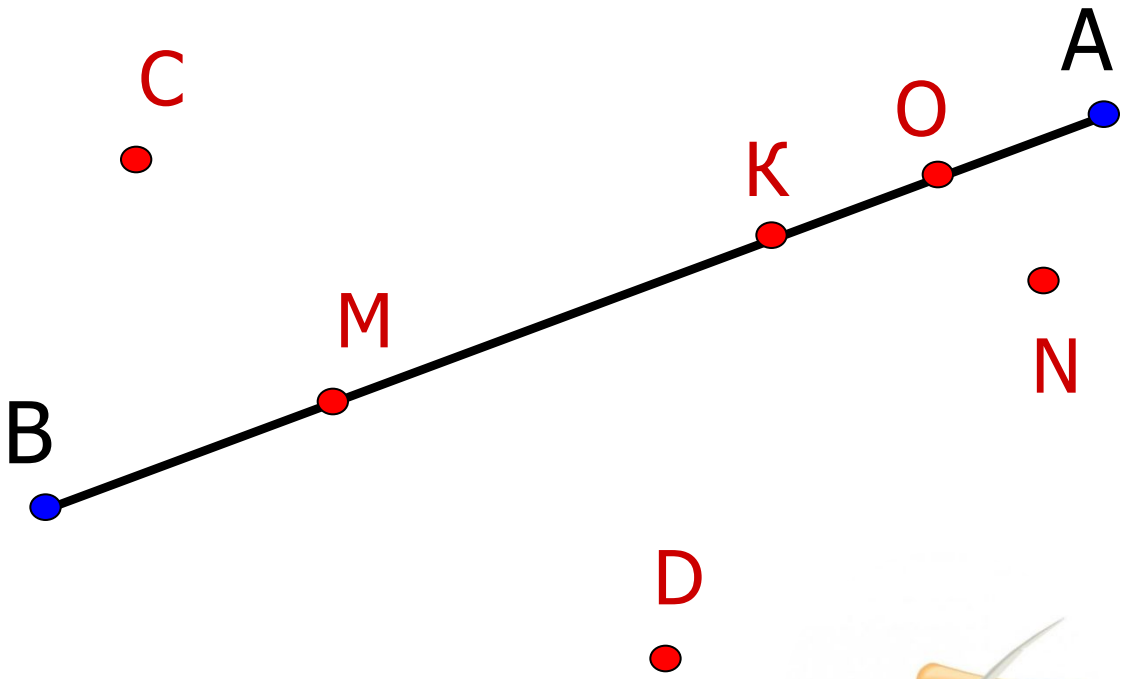

Сколько на рисунке отрезков? Запишите их.

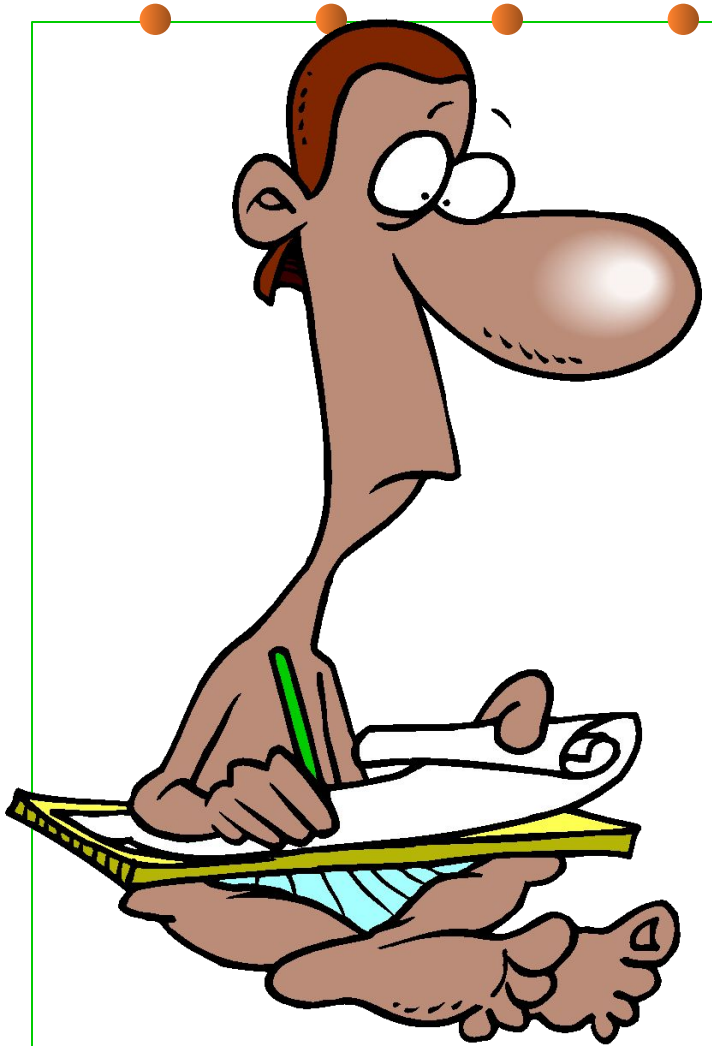

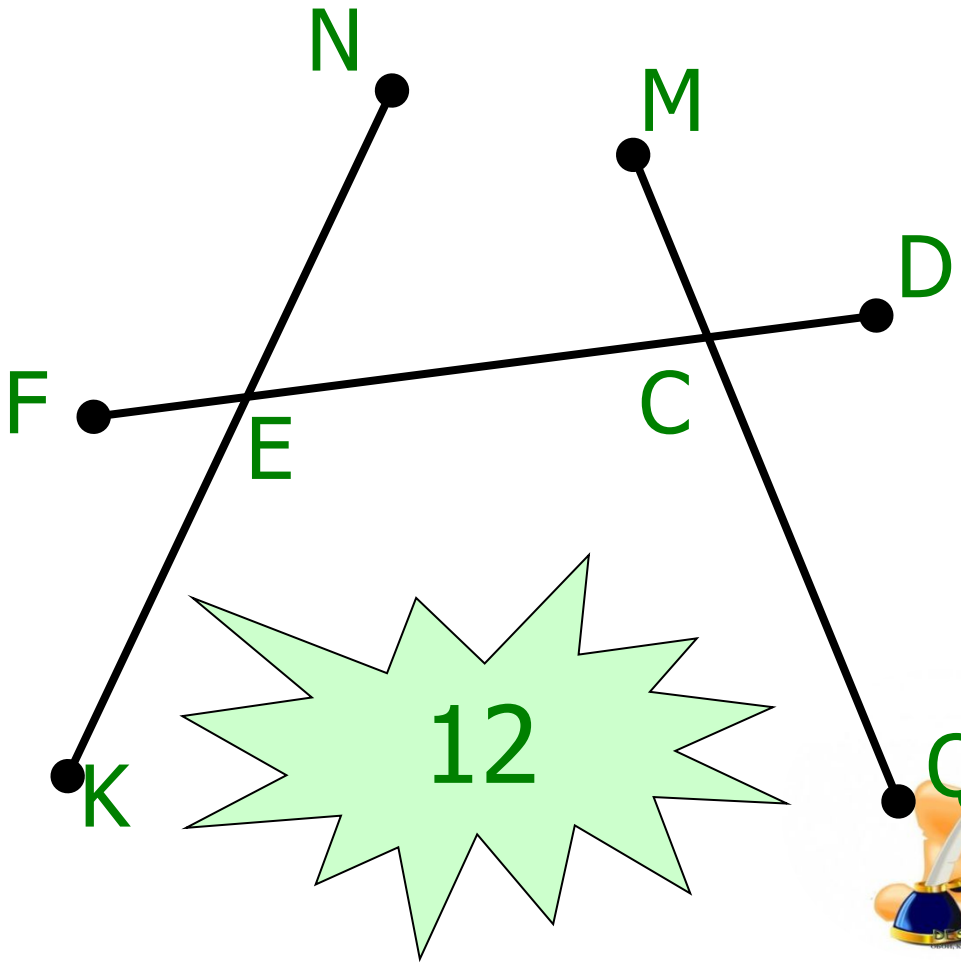

Сколько на рисунке отрезков? Запишите их.

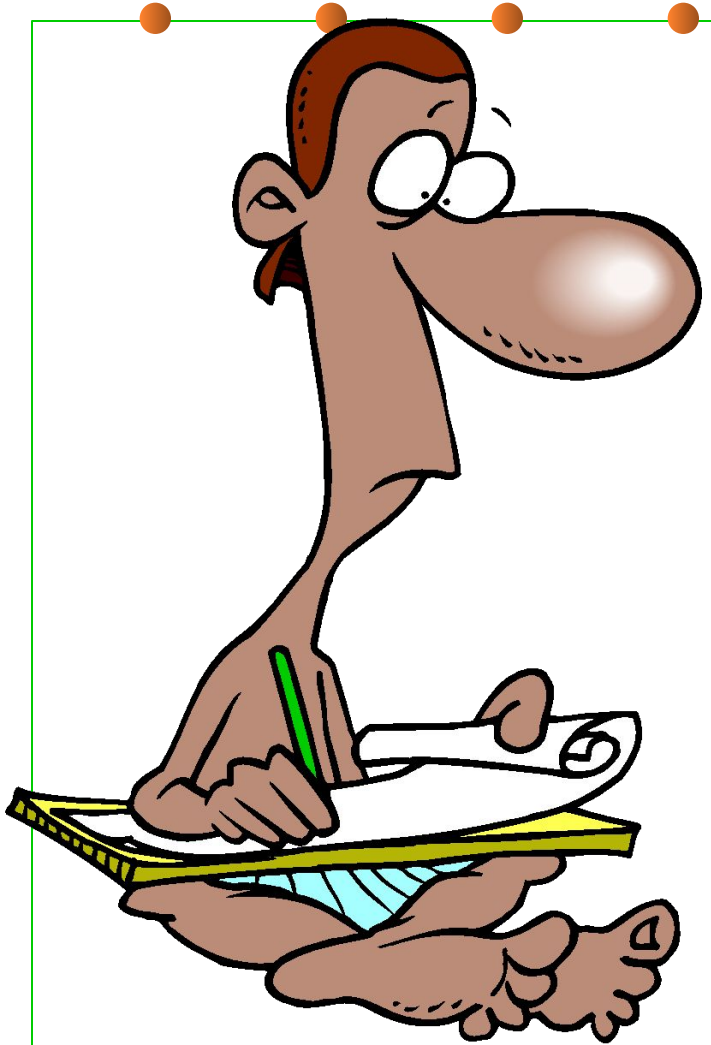

14

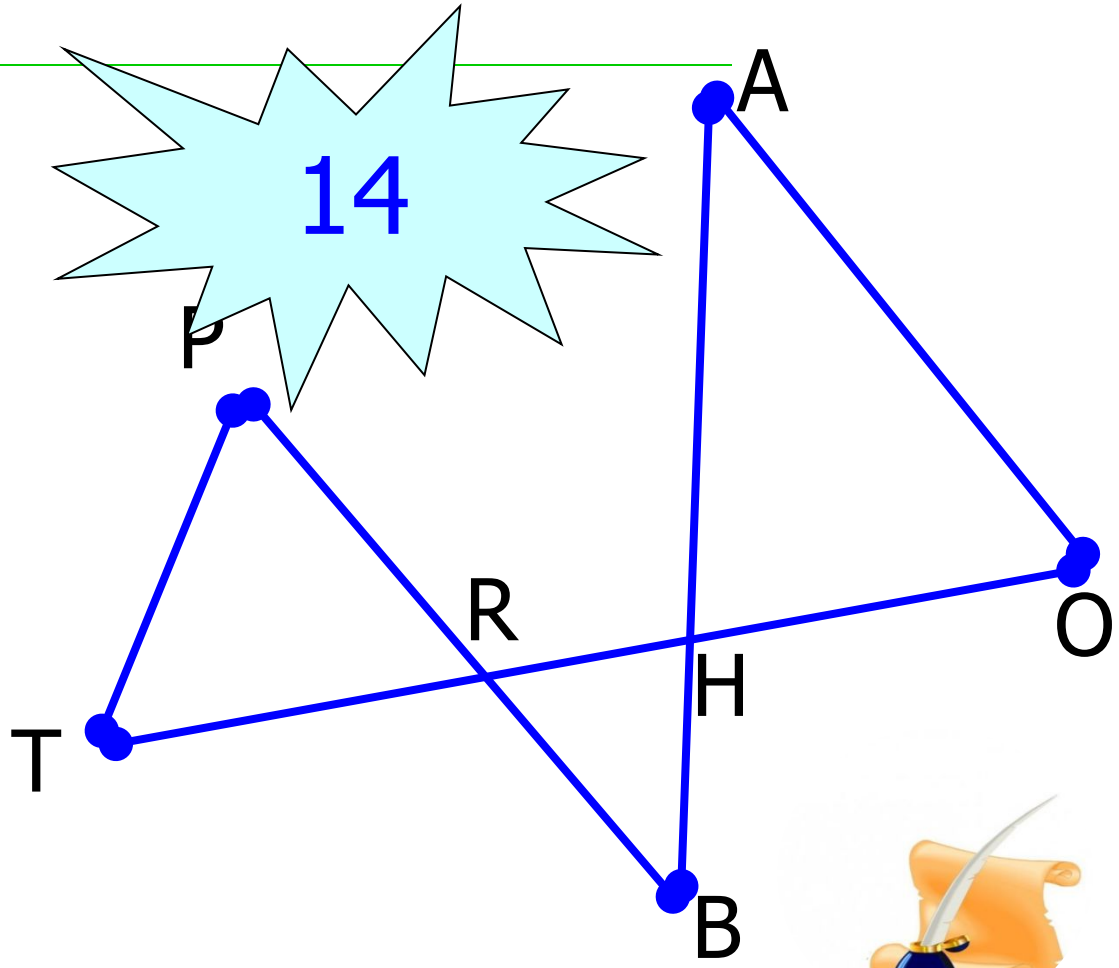

Инструменты, необходимые на уроке.

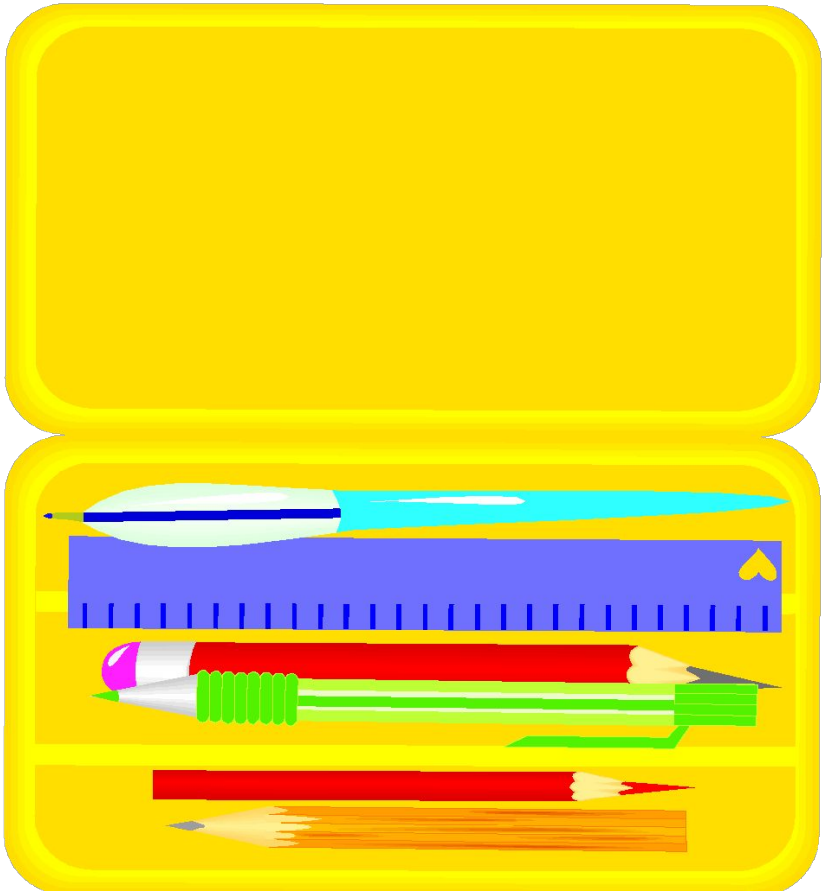

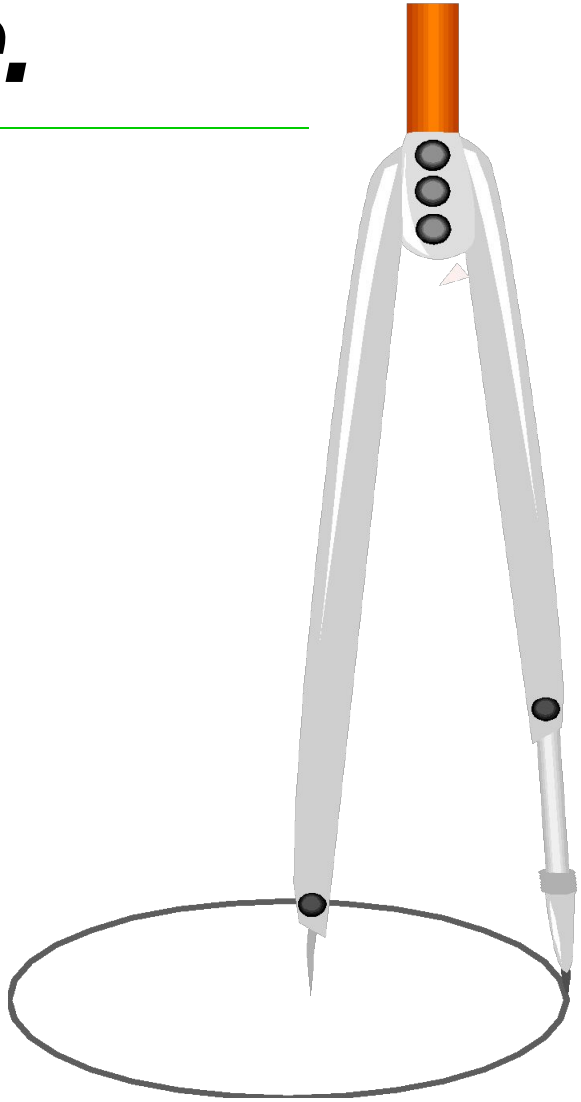

Единицы измерения длины.

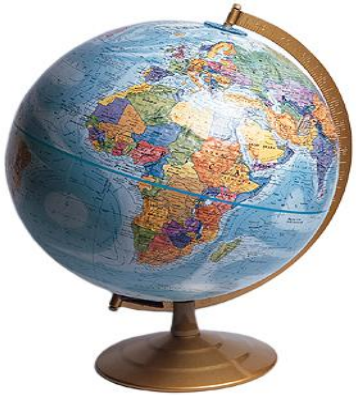

1 км = 1000 м

1 м = 10 дм = 100 см

1 дм = 10 см

1 см = 10 мм

Начертите отрезок CD = 6 см 8 мм. Отметьте на нем точку А так, чтобы AC = 4 см 3 мм. Чему равна длина отрезка AD?

Выбери и укажи правильный вариант ответа.

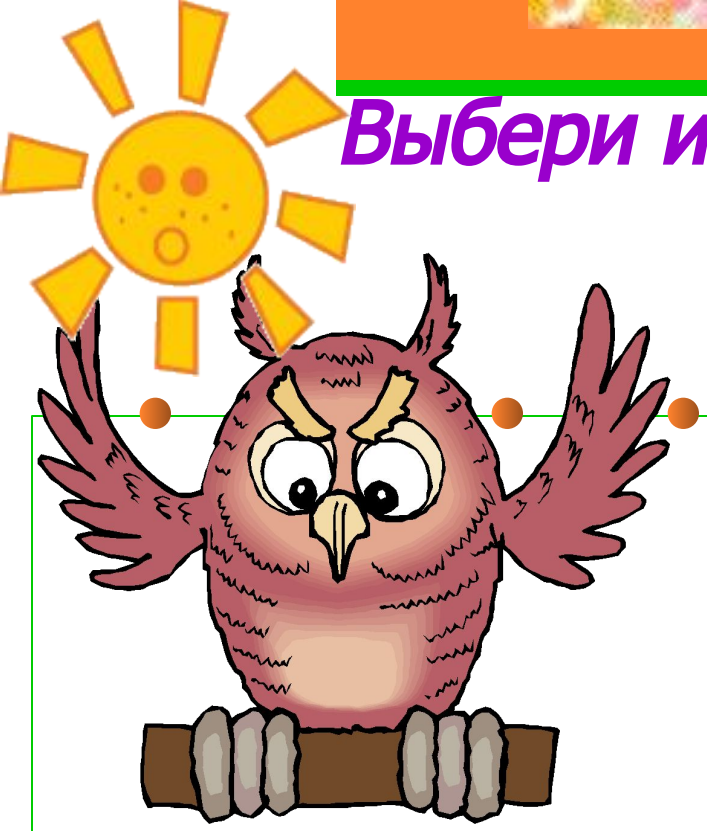

10 км 15 м

10015 м

1015 м

10150 м

Выбери и укажи правильный вариант ответа.

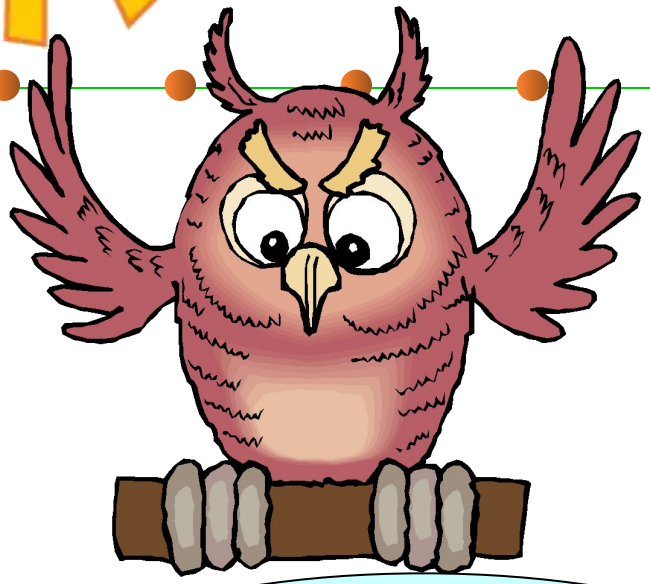

3070 дм

30070 дм

3км 7 дм

30007 дм

Выбери и укажи правильный вариант ответа.

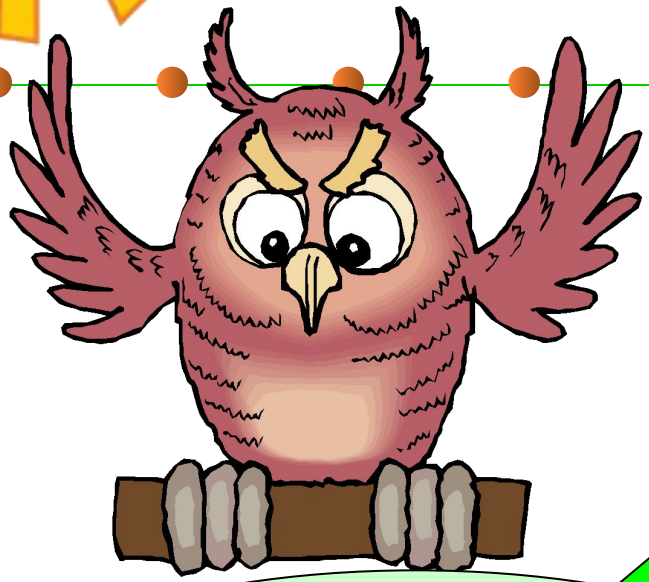

3 м 2 дм 4 см

3240 мм

3024 мм

3204 мм

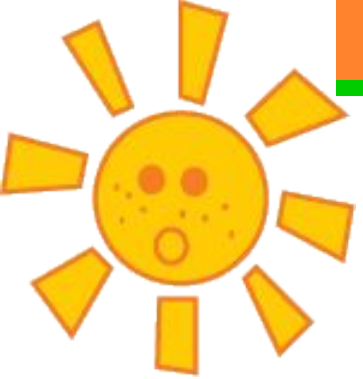

Вырази длины отрезков

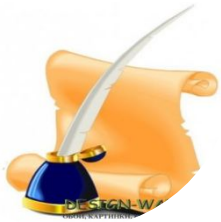

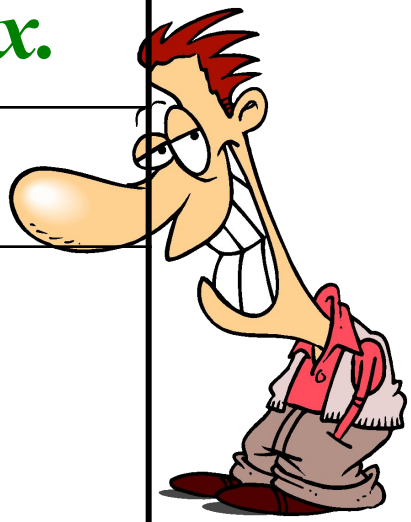

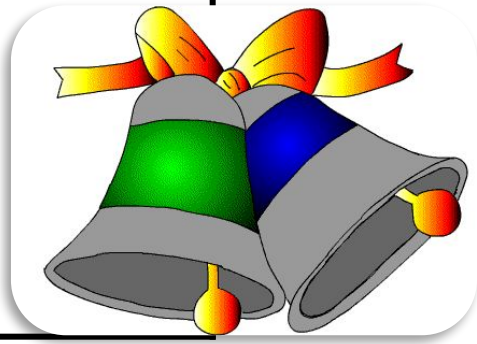

в метрах.	в сантиметрах.
I вариант.	II вариант
5 км =	5 м 3 см =
3500 см =	3010 м =
2 км 250 м =	4 км 100 м =
18920 дм =	17 дм 5 см =
27 км 5 м =	9 м 8 дм =
19 км 600 см =	7 км 7 см =