7 класс. II часть.

Решение задач.

"Треугольники"

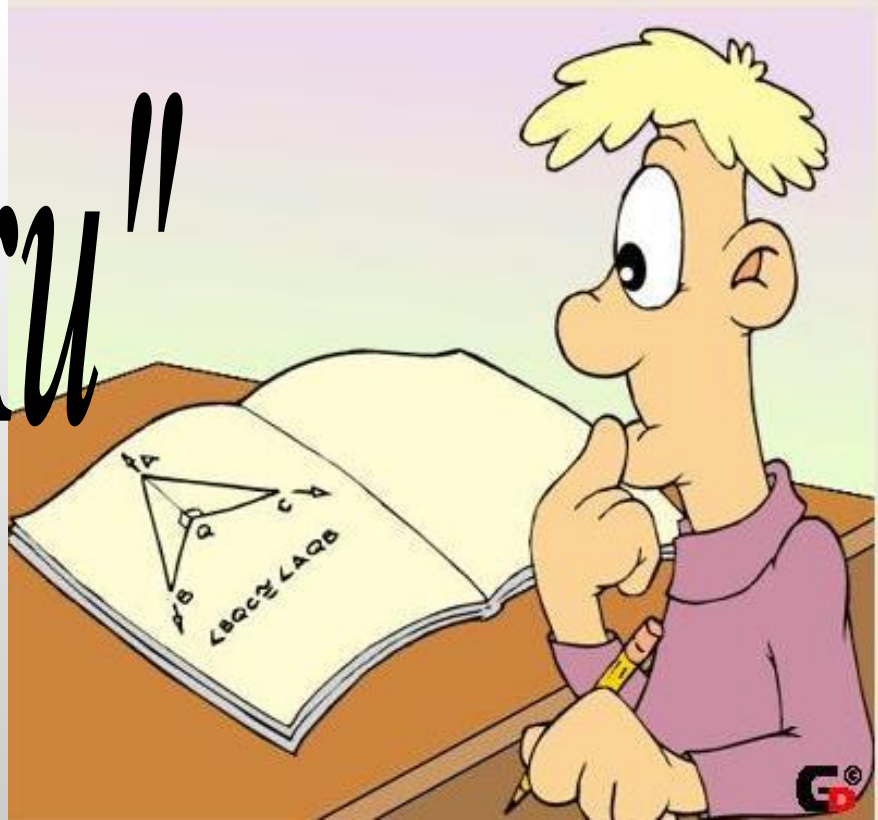

Каратанова Марина Николаевна
МКОУ СОШ №256 г.Фокино

Второй признак равенства треугольников.

1	2	3	4	5	6
7	8	9	10	11	12

Третий признак равенства треугольников.

13	14	15	16

Решение задач на применение признаков равенства треугольников.

17	18	… по готовым чертежам			
		19	20	21	22
	23	24	25	26	

Первый признак равенства треугольников.

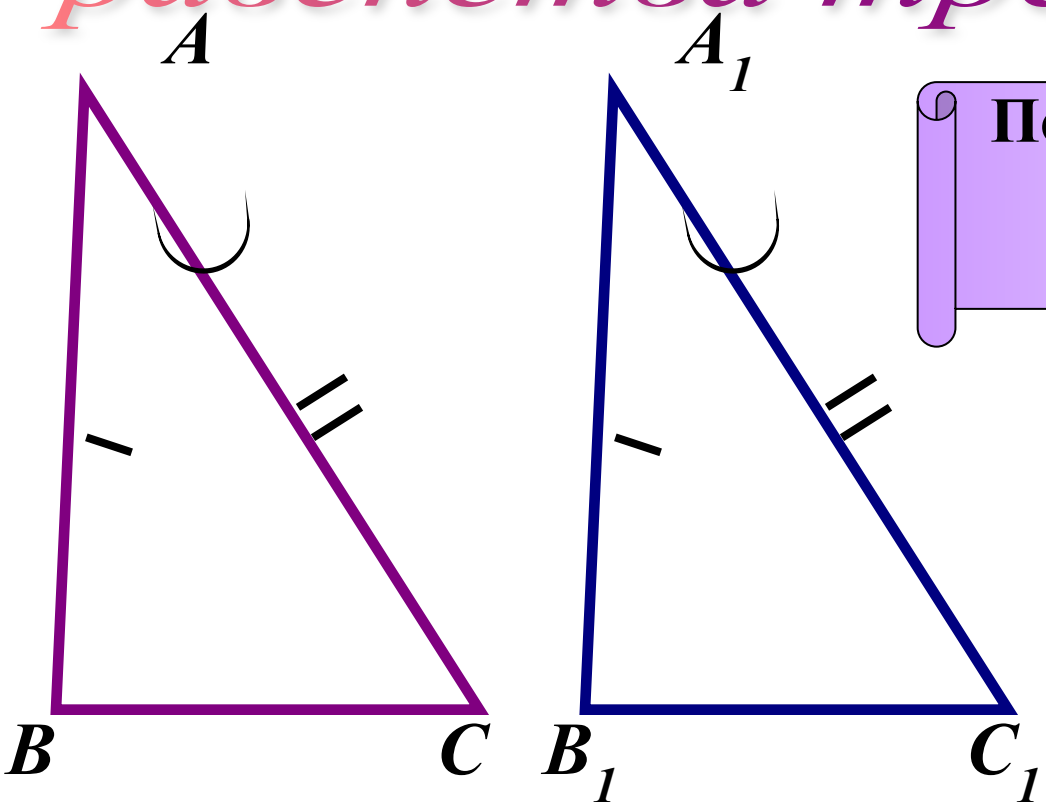

По двум сторонам и углу между ними.

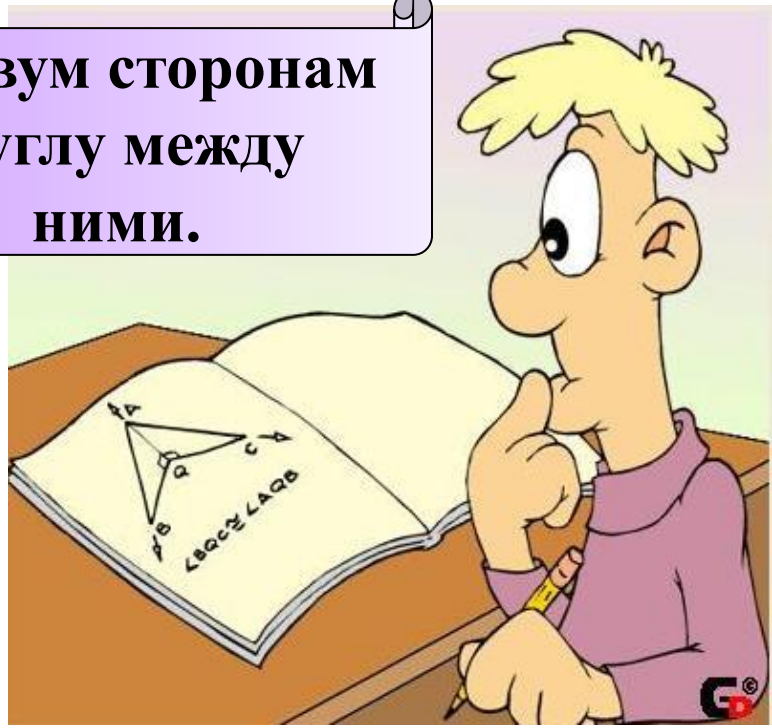

Если $AB = A_1B_1$, $AC = A_1C_1$, $\angle BAC = \angle B_1A_1C_1$,

то $\Delta ABC = \Delta A_1B_1C_1$

Второй признак равенства треугольников.

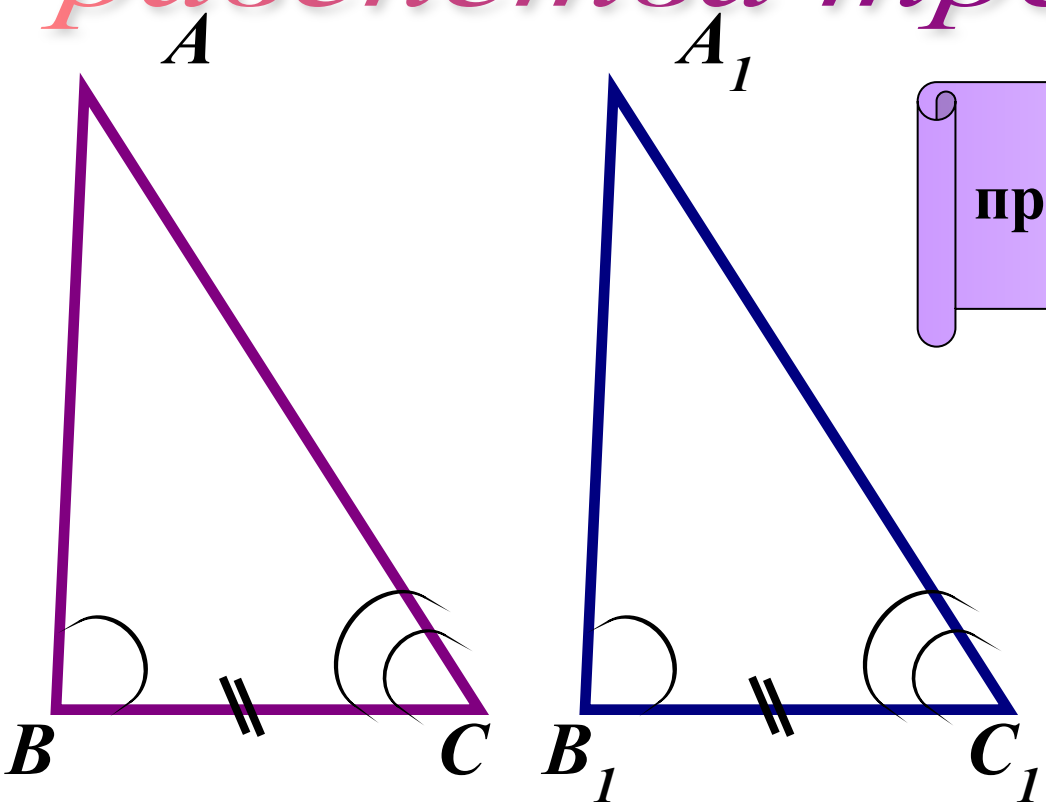

По стороне и прилежащим к ней углам.

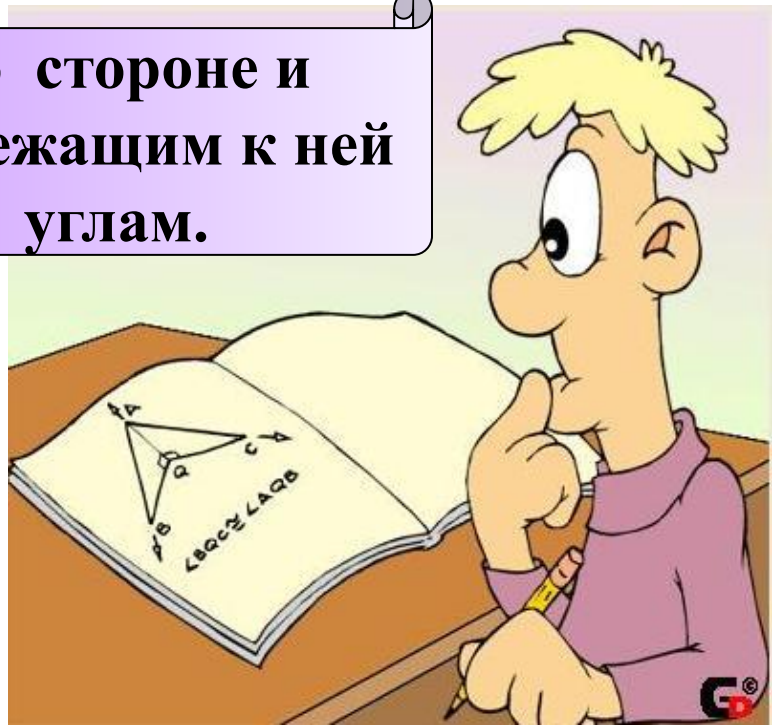

Если $BC = B_1C_1, \angle ABC = \angle A_1B_1C_1, \angle ACB = \angle A_1B_1C_1$

то $\Delta ABC = \Delta A_1B_1C_1$

Третий признак равенства треугольников.

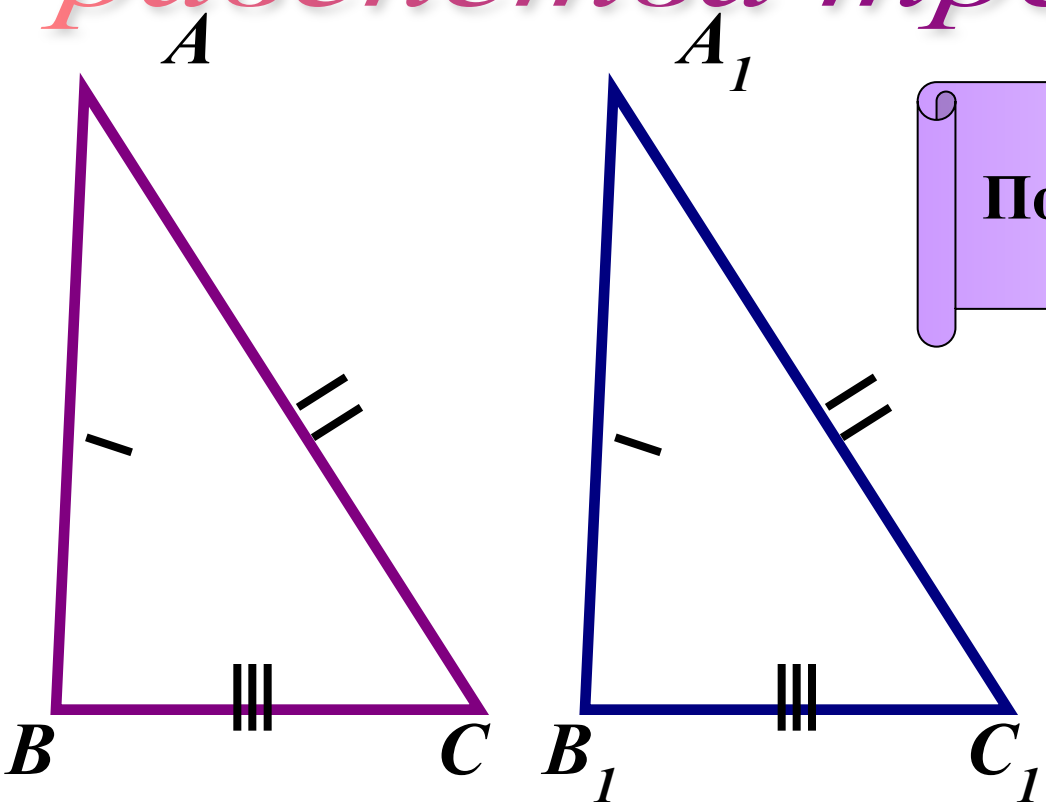

По трём сторонам.

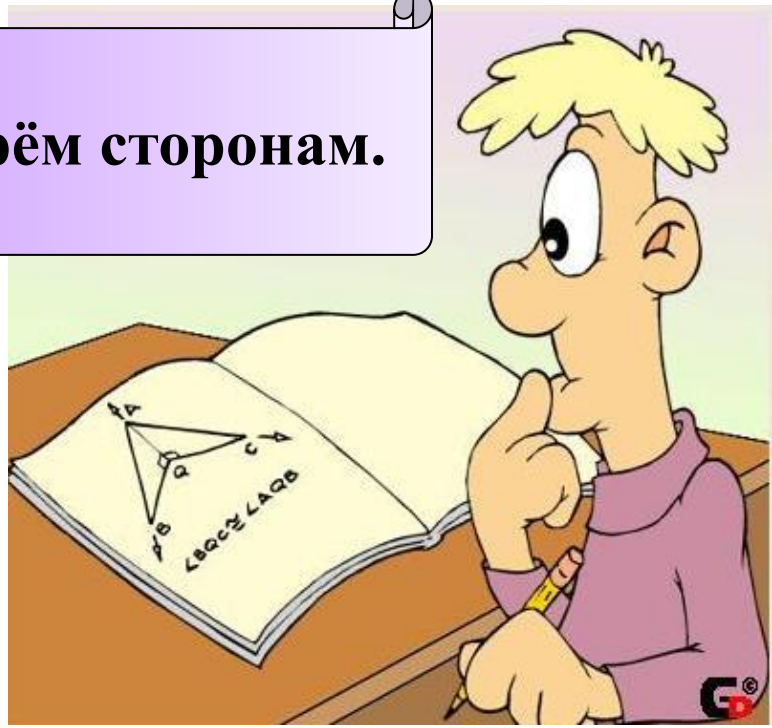

Если $AB = A_1B_1, BC = B_1C_1, AC = A_1C_1,$

то $\Delta ABC = \Delta A_1B_1C_1$

Медианы, биссектрисы и высоты треугольников.

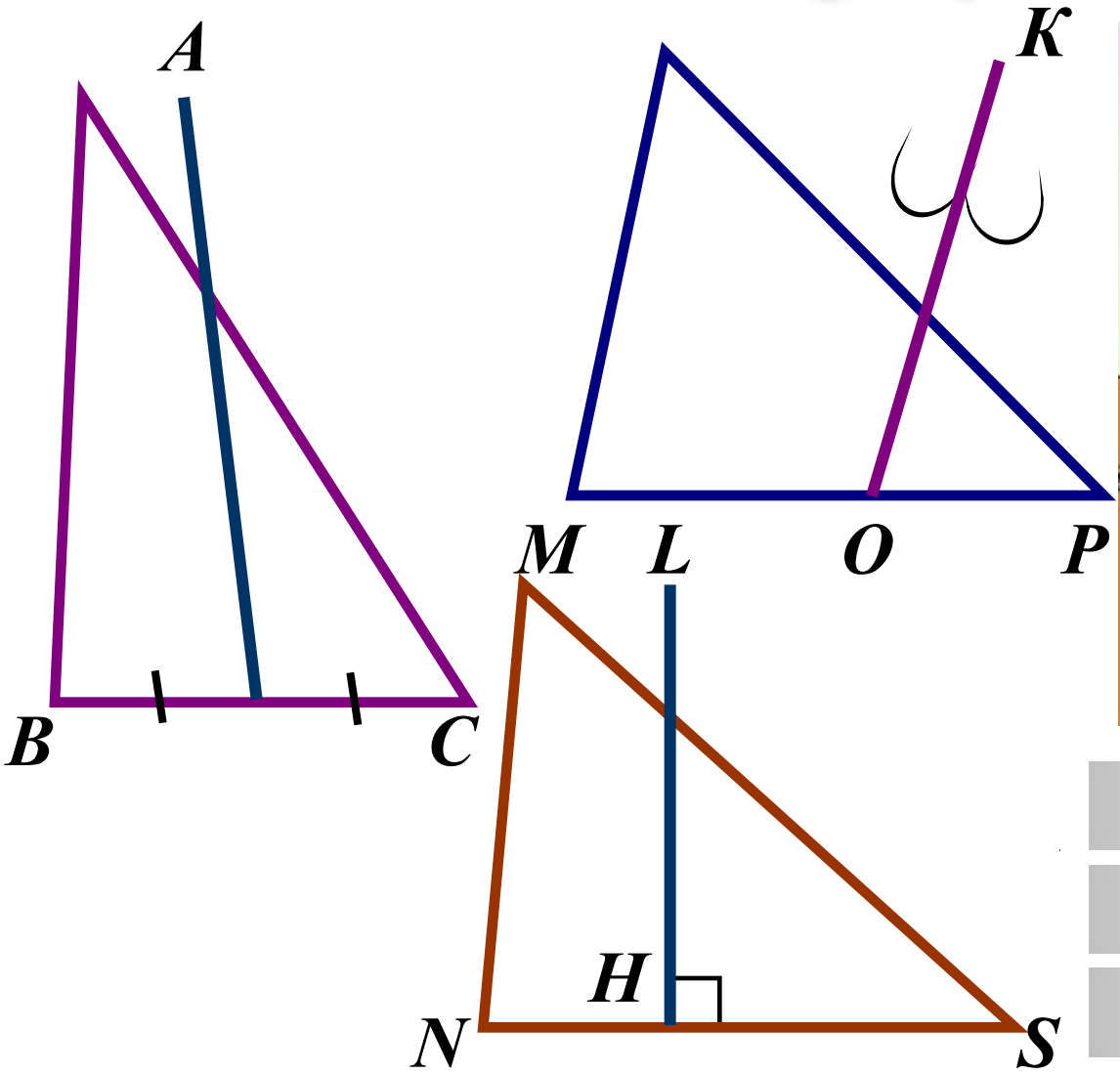

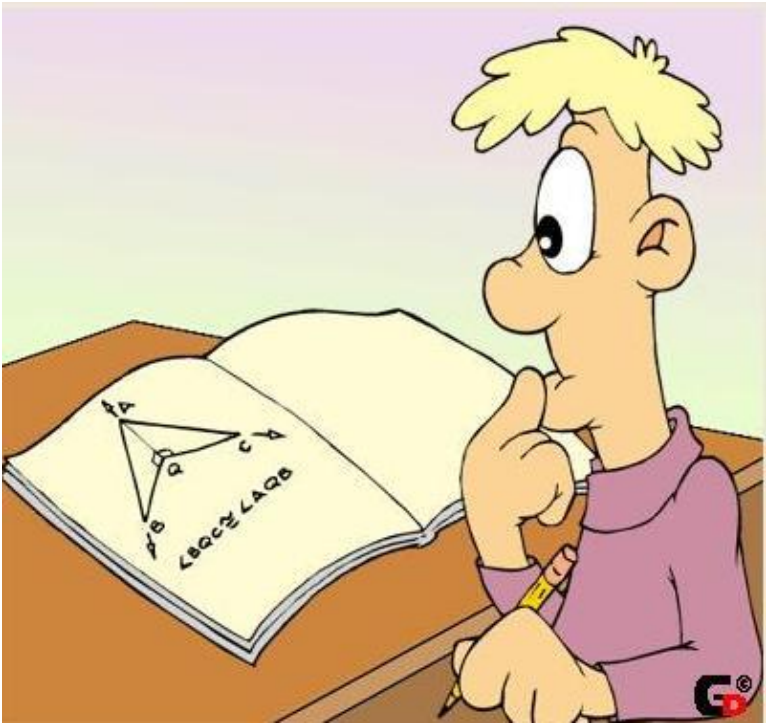

Медиана

Биссектриса

Высота

Вертикальные углы.

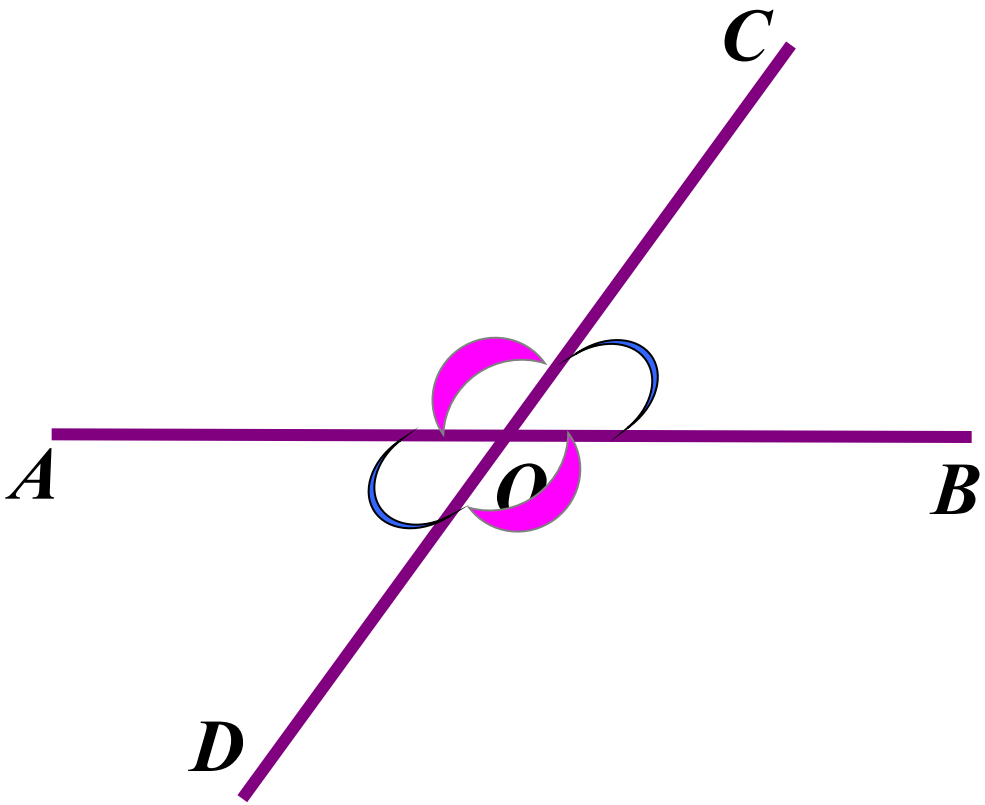

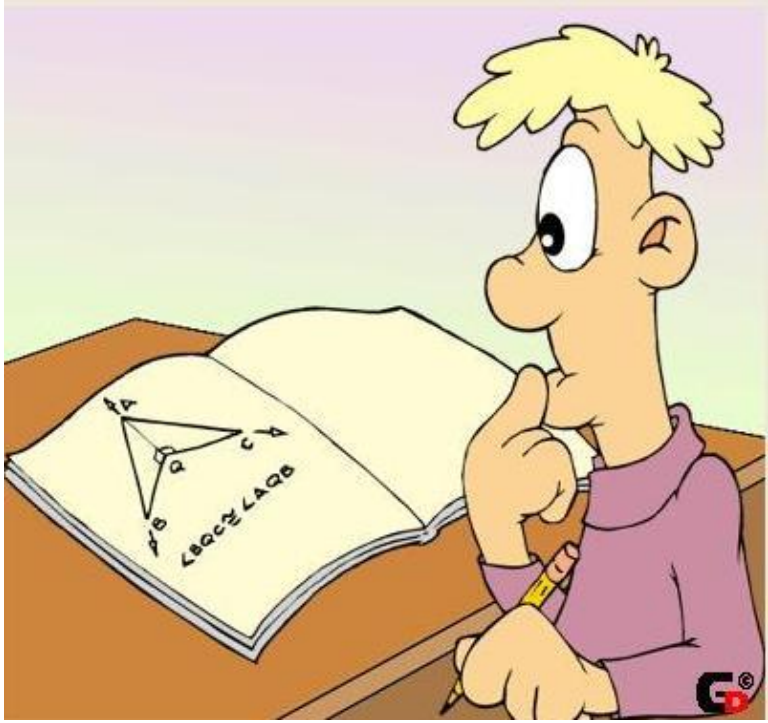

$$\angle AOD = \angle BOC; \angle AOC = \angle BOD$$

Вертикальные углы равны.

Смежные углы.

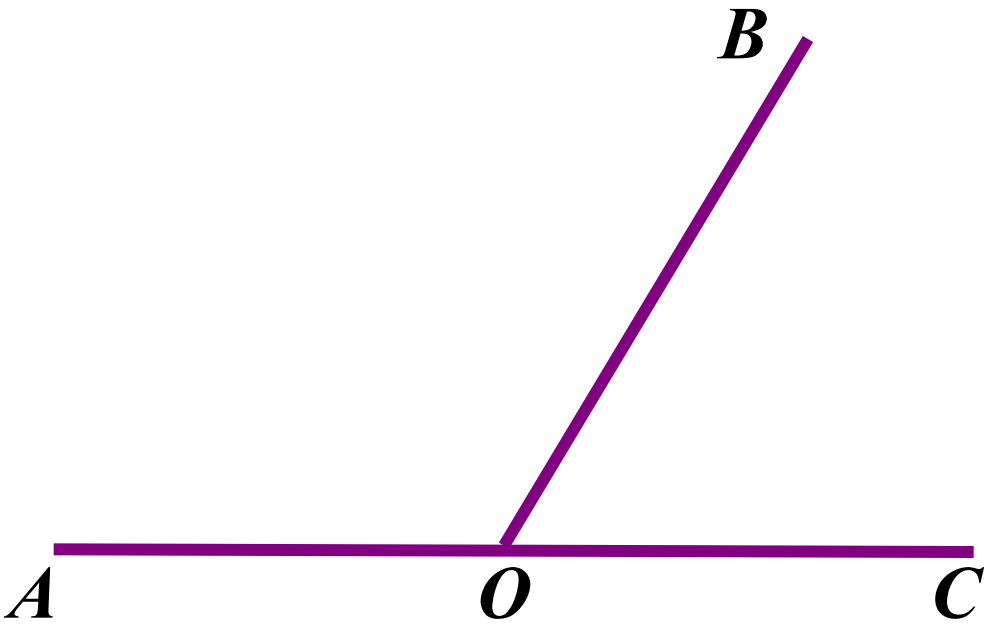

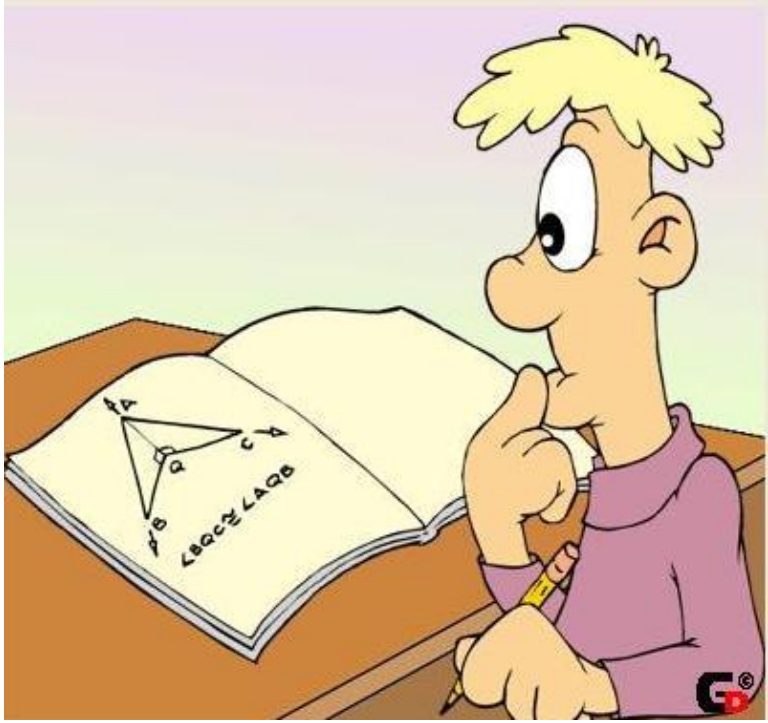

$$\angle AOB + \angle BOC = \angle AOC = 180^0$$

Сумма смежных углов равна 180^0.

Равнобедренный треугольник.

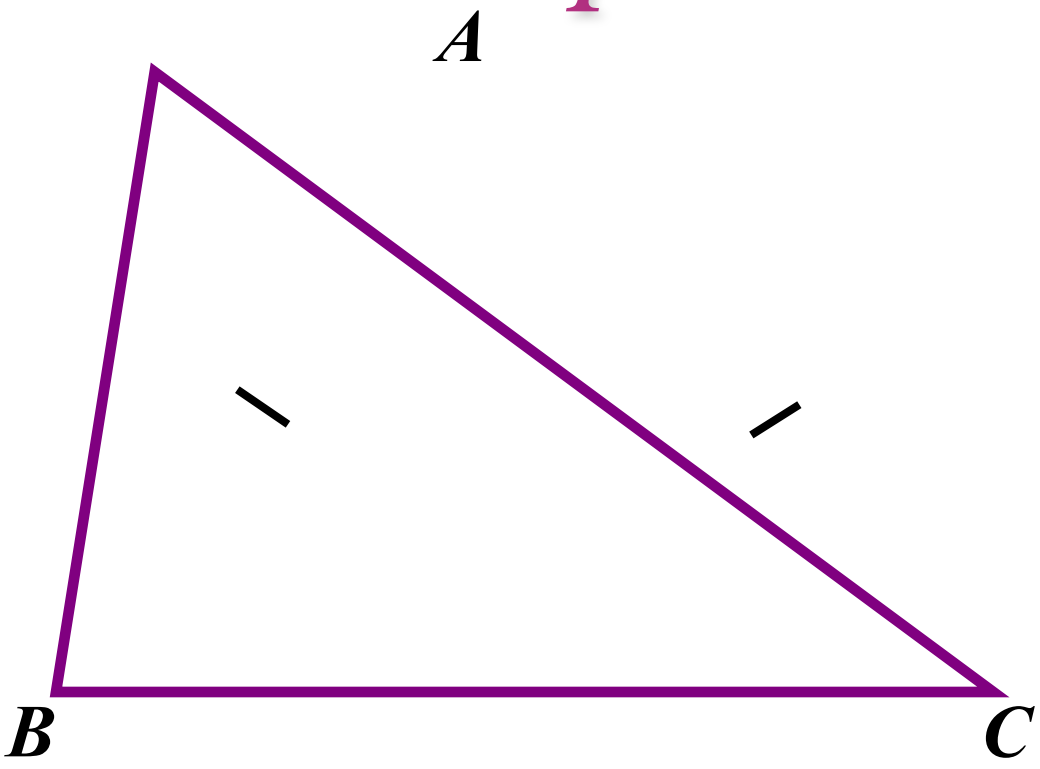

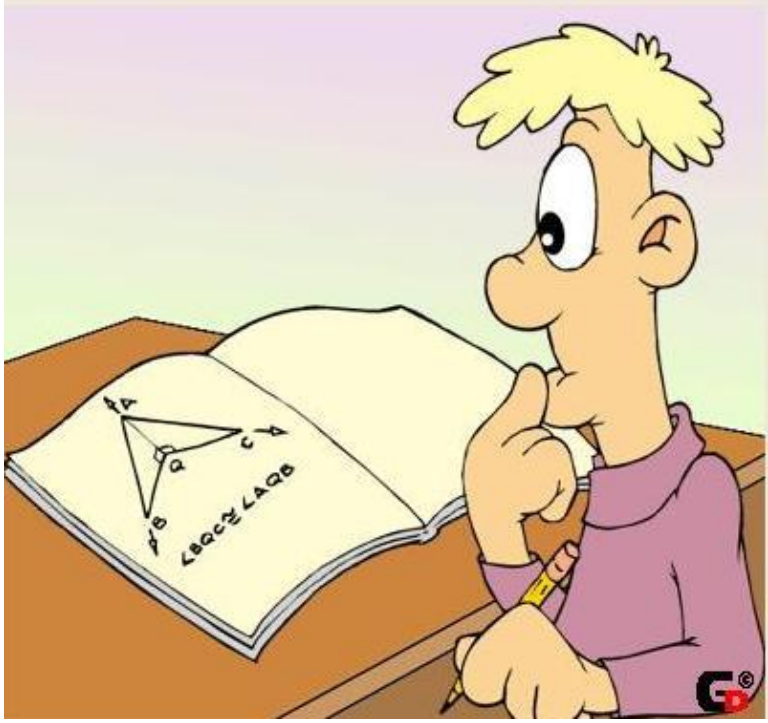

Треугольник называется равнобедренном если две его стороны равны. $AB = AC$

Свойства равнобедренного треугольника.

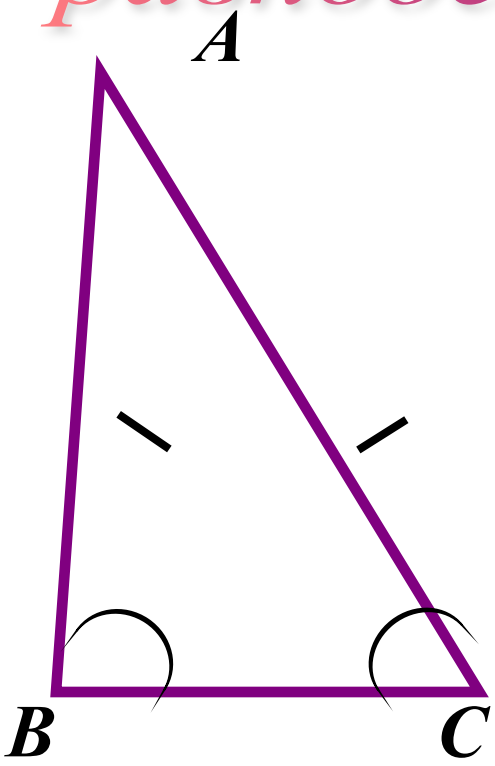

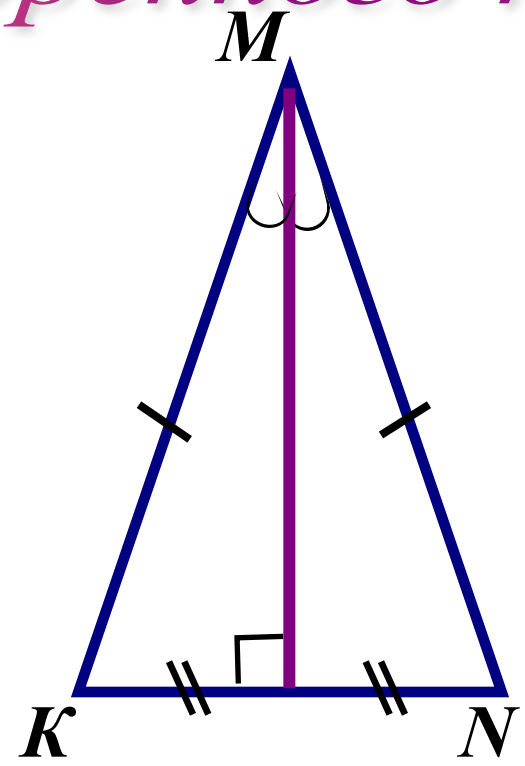

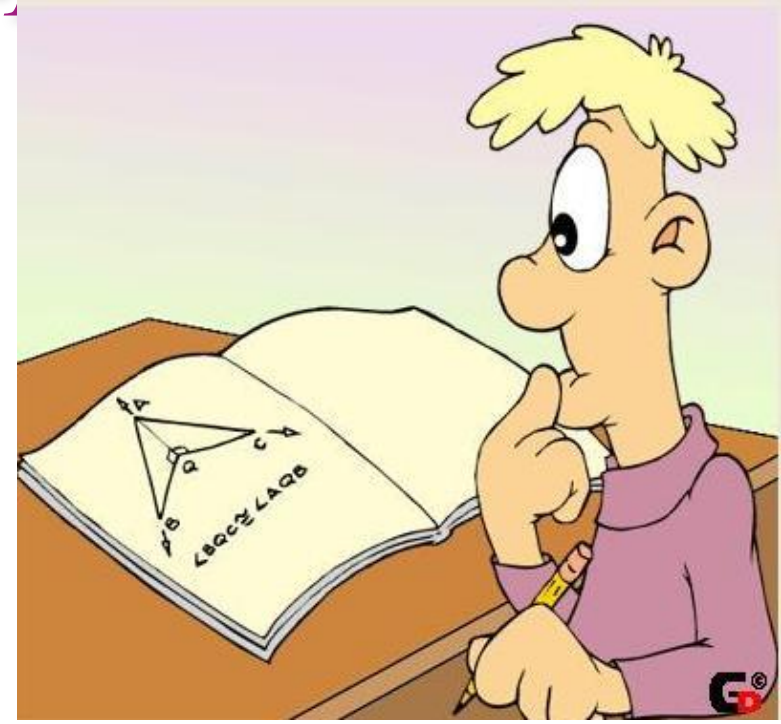

Углы при основании.

Медиана, высота, биссектриса.

В равнобедренном тр-ке биссектриса, проведённая к основанию, является медианой и высотой

1.

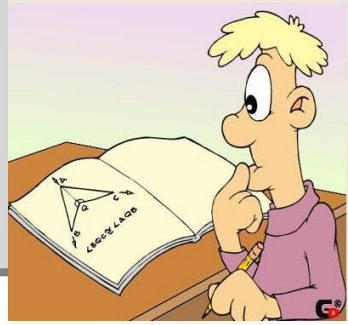

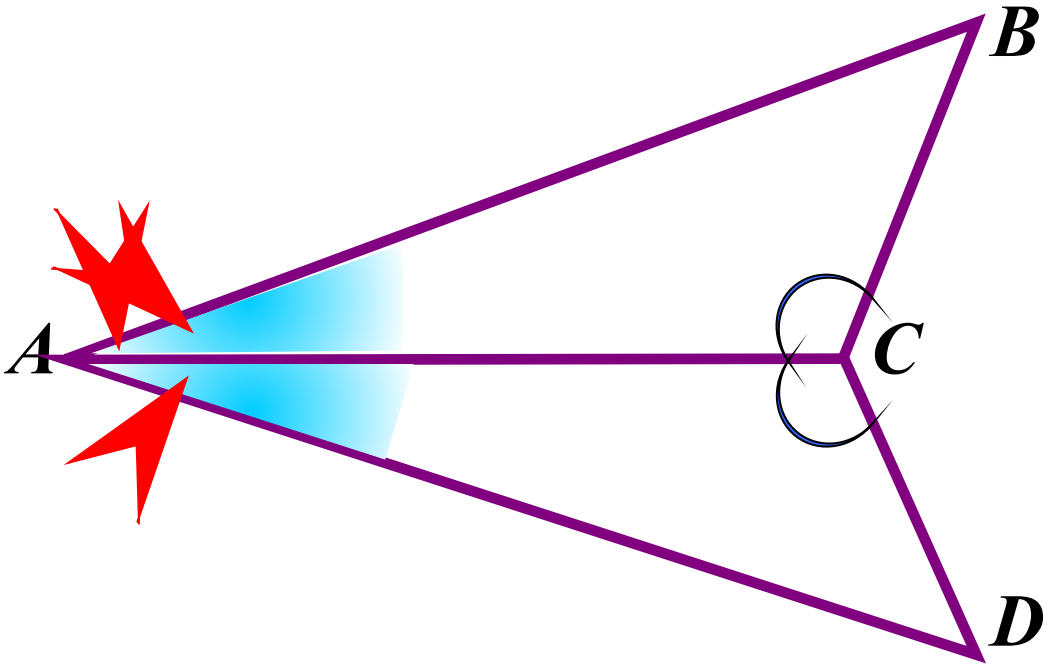

Дано: $\angle ACB = \angle ACD$

AC – биссектриса $\angle BAD$

Доказать: $\Delta ABC = \Delta ADC$

Подсказка (3)

Биссектриса угла?

Признак равенства треугольников

$$\Delta ABC = \Delta ADC$$

Вывод

По стороне и прилежащим к ней углам.

2.

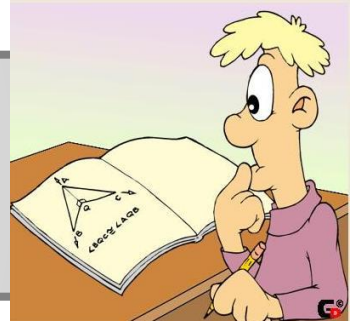

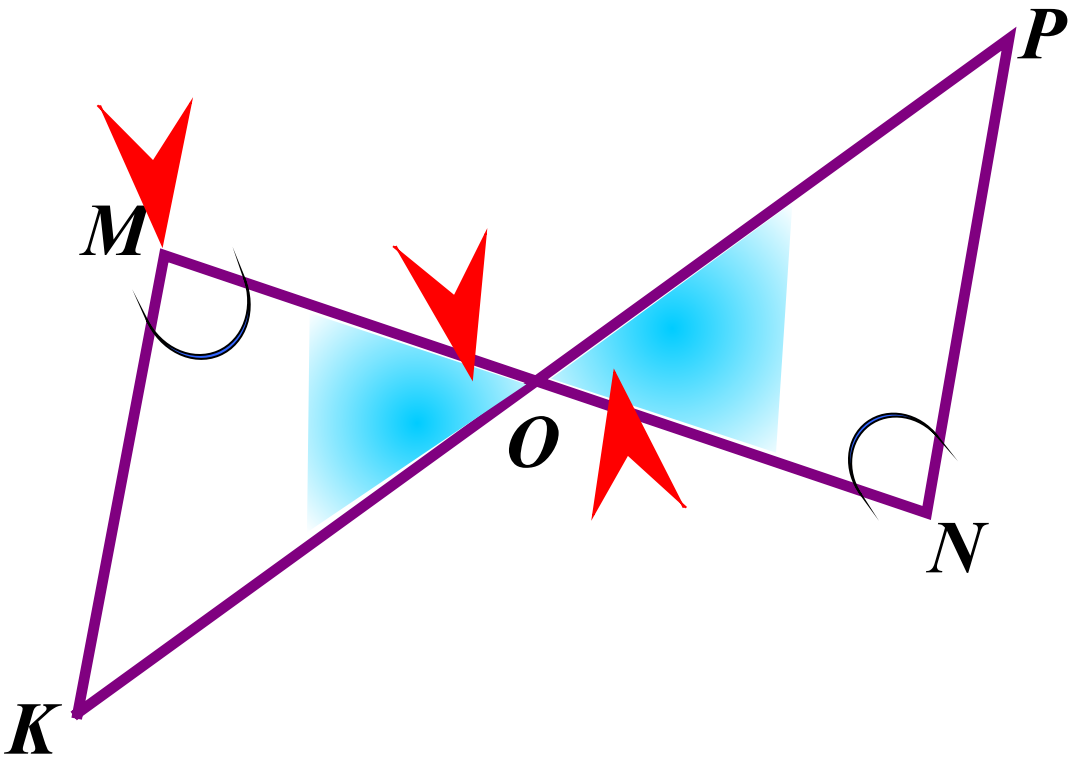

Дано: $MO = ON, \angle M = \angle N$

Доказать: $\Delta MOK = \Delta NOP$

Подсказка (3)

Вертикальные углы?

Признак равенства треугольников

$$\Delta MOK = \Delta NOP$$

Вывод

По стороне и прилежащим к ней углам.

3.

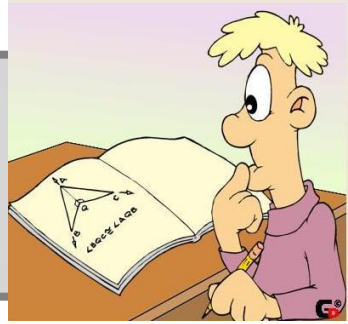

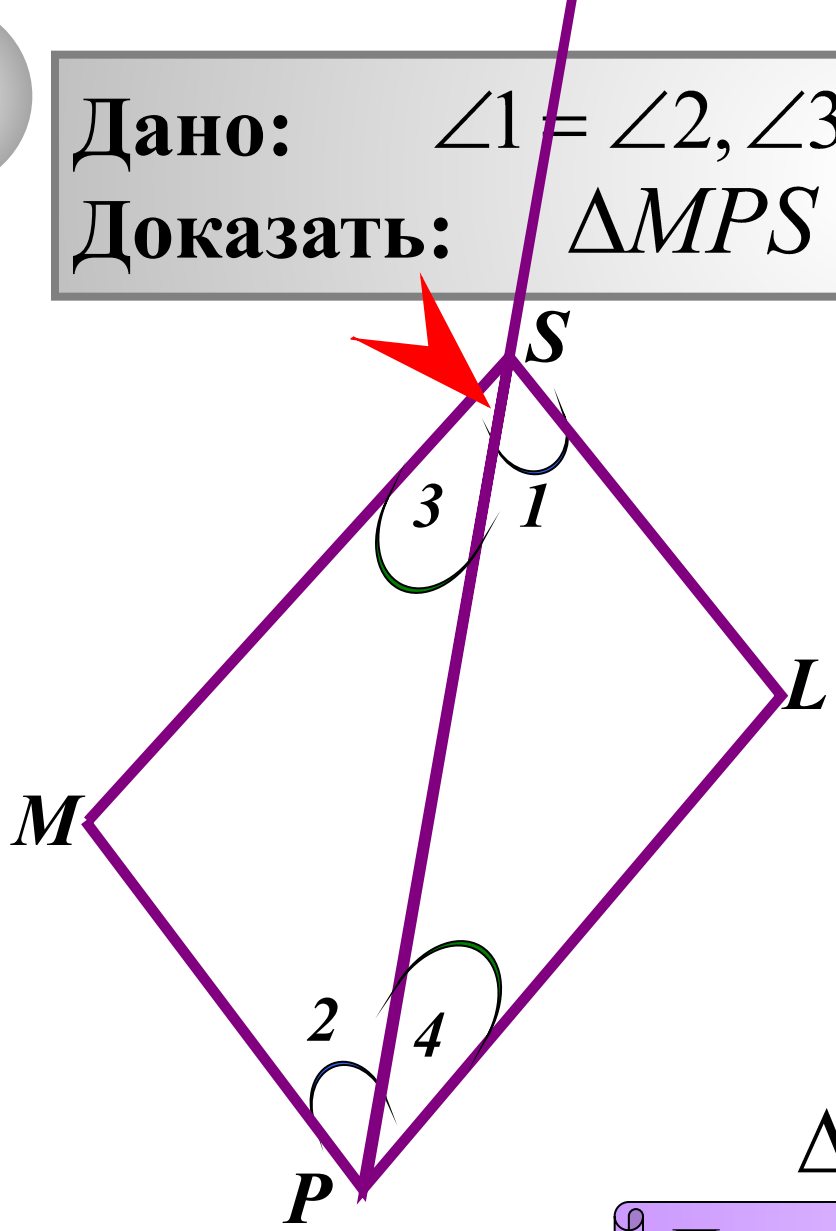

Дано: $\angle 1 = \angle 2, \angle 3 = \angle 4$

Доказать: $\Delta MPS = \Delta LSP$

Подсказка (2)

Признак равенства треугольников

$$\Delta MPS = \Delta LSP$$

Вывод

По стороне и прилежащим к ней углам.

4.

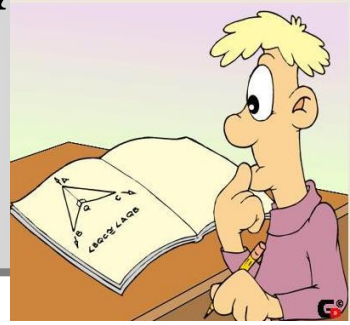

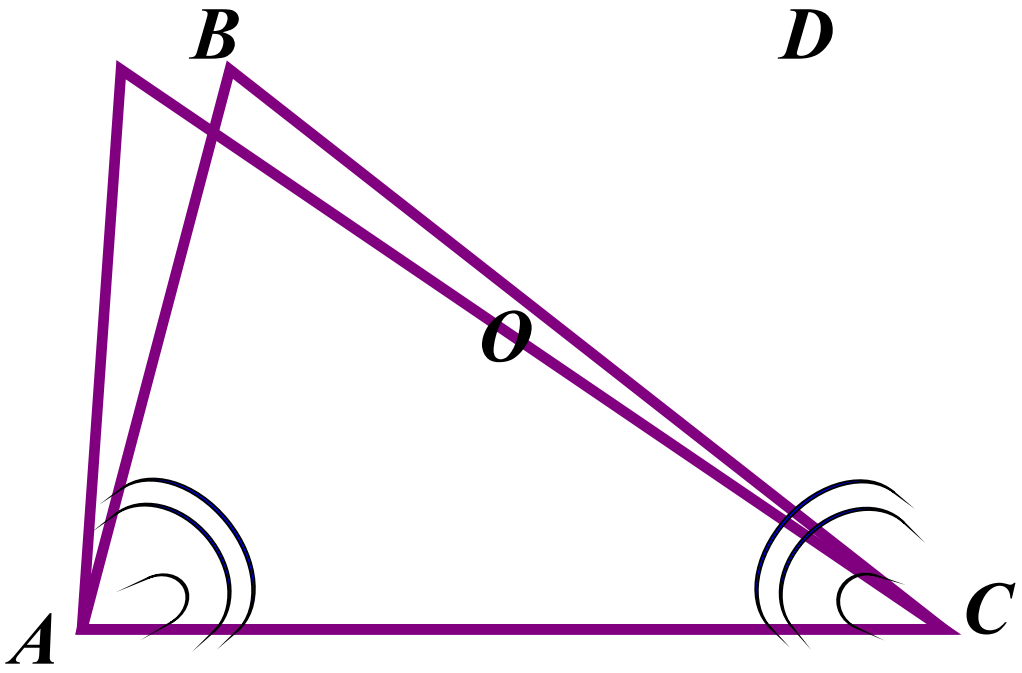

Дано: $\angle DAC = \angle BCA, \angle BAC = \angle DCA$

$AB = 13$см

Найти: CD

Подсказка (2)

Признак равенства треугольников

Какой вывод можно сделать из равенства треугольников?

Ответ

$CD = 13$ см

5.

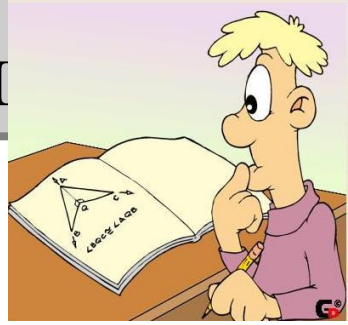

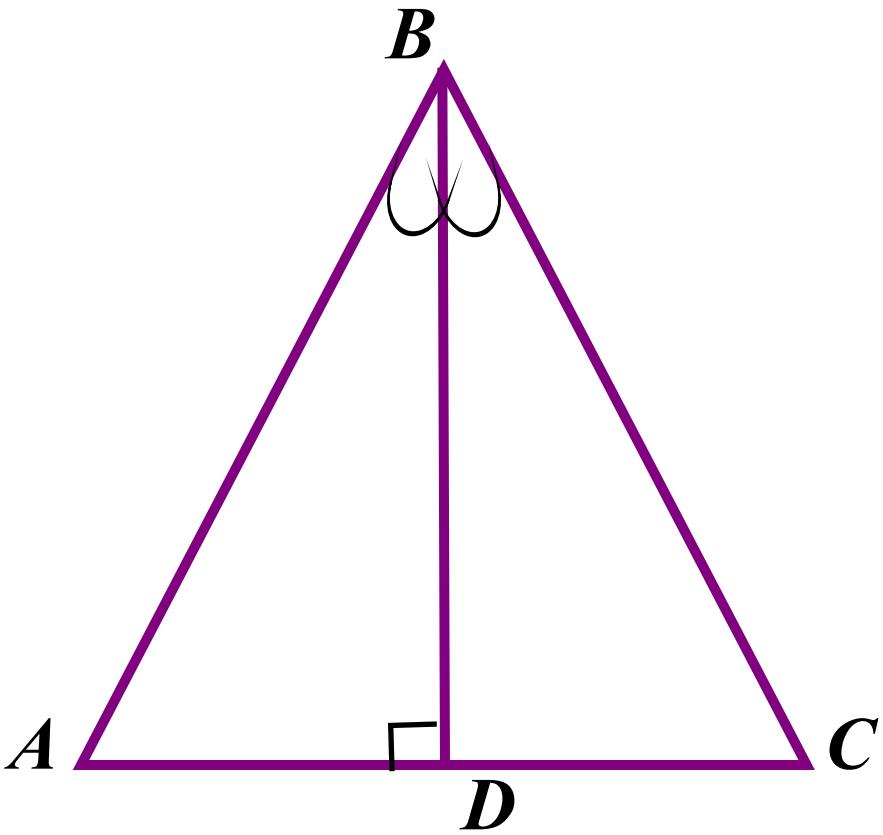

Дано: BD – высота и биссектриса ΔABC

Доказать: ΔABC – равнобедренн

Подсказка (2)

Доказать равенство треугольников *ABD* и *CBD*.

Определение равнобедренного треугольника?

$$\Delta ABD = \Delta CBD \Rightarrow AB = CB$$

$$\Delta ABC - \text{равнобедренный}$$

Вывод (2)

6.

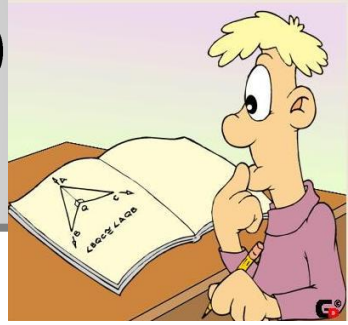

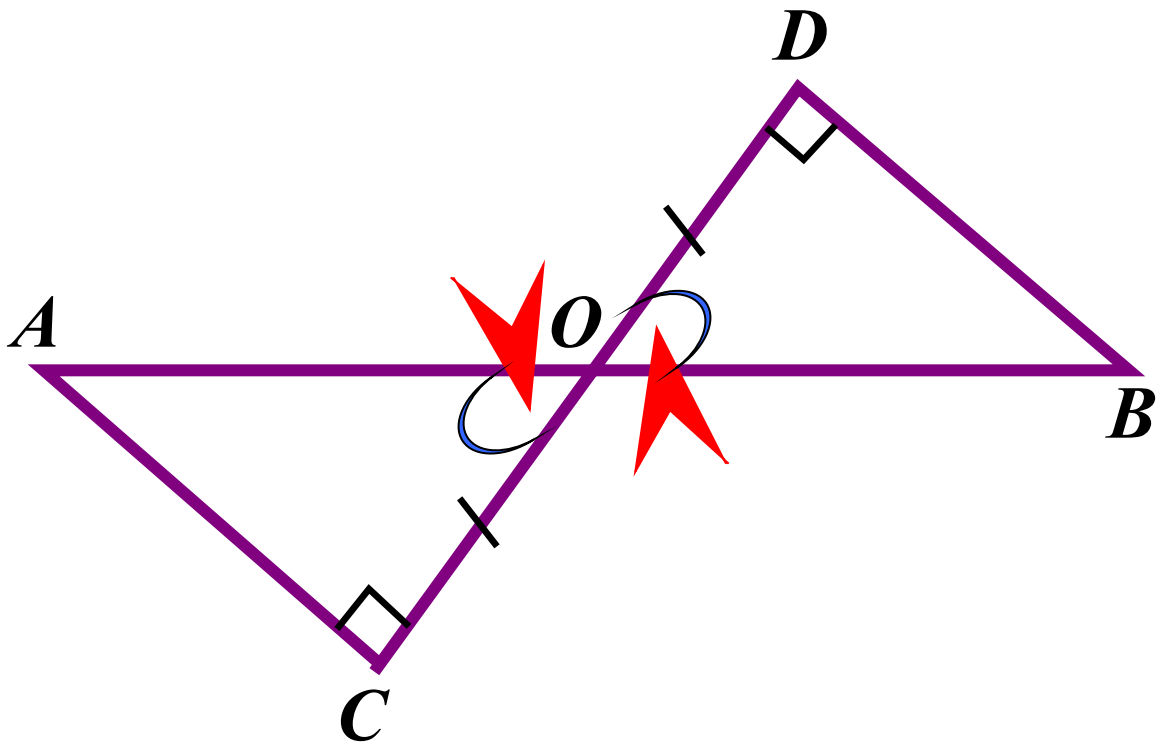

Дано: $CO = OD, \angle C = 90^0, \angle D = 90$

Доказать: $AO = OB$

Подсказка (3)

Необходимо доказать равенство треугольников *AOC* и *BOD*.

Вертикальные углы?

$$\Delta AOC = \Delta BOD \Rightarrow AO = OB$$

Вывод

7.

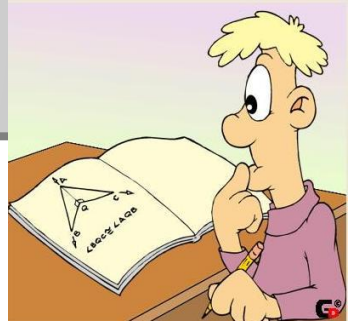

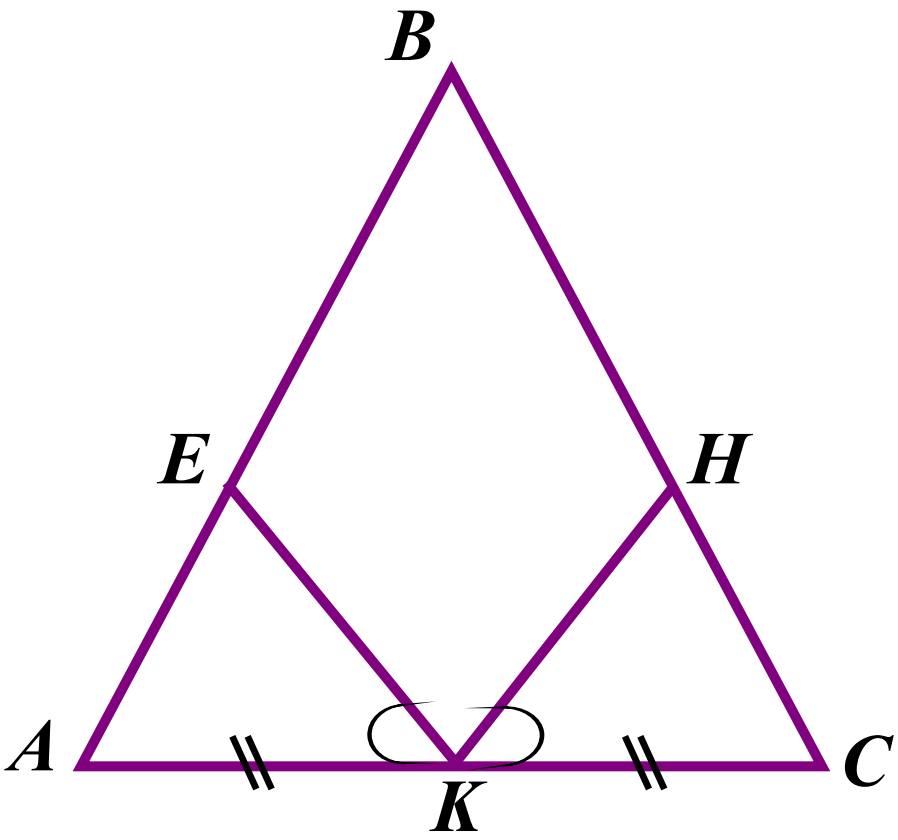

Дано: $AB = BC, AK = KC, \angle AKE = \angle CKH$

Доказать: $\Delta AKE = \Delta CKH$

Подсказка (3)

Равнобедренный треугольник?

Свойство равнобедренного треугольника?

Равенство треугольников

8.

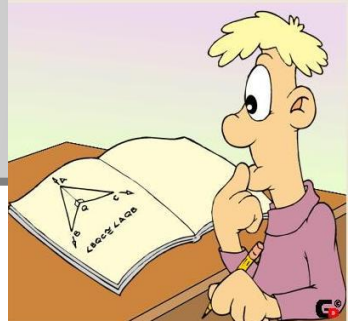

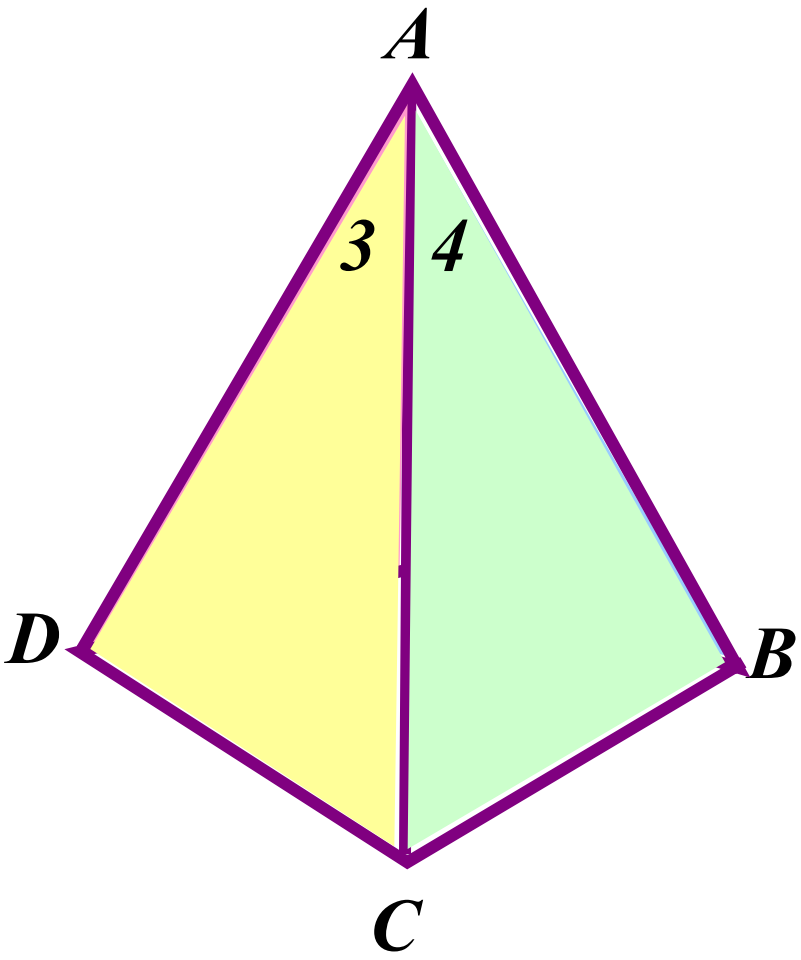

Дано: $\angle 1 = \angle 2, \angle 3 = \angle 4$

Доказать: $\Delta ABC = \Delta ADC$

Подсказка (2)

Доказать равенство треугольников *ABO* и *ADO*.

Доказать равенство треугольников *ABC* и *ADC*.

9.

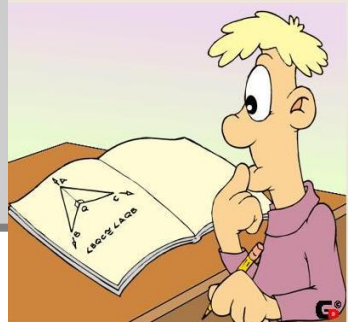

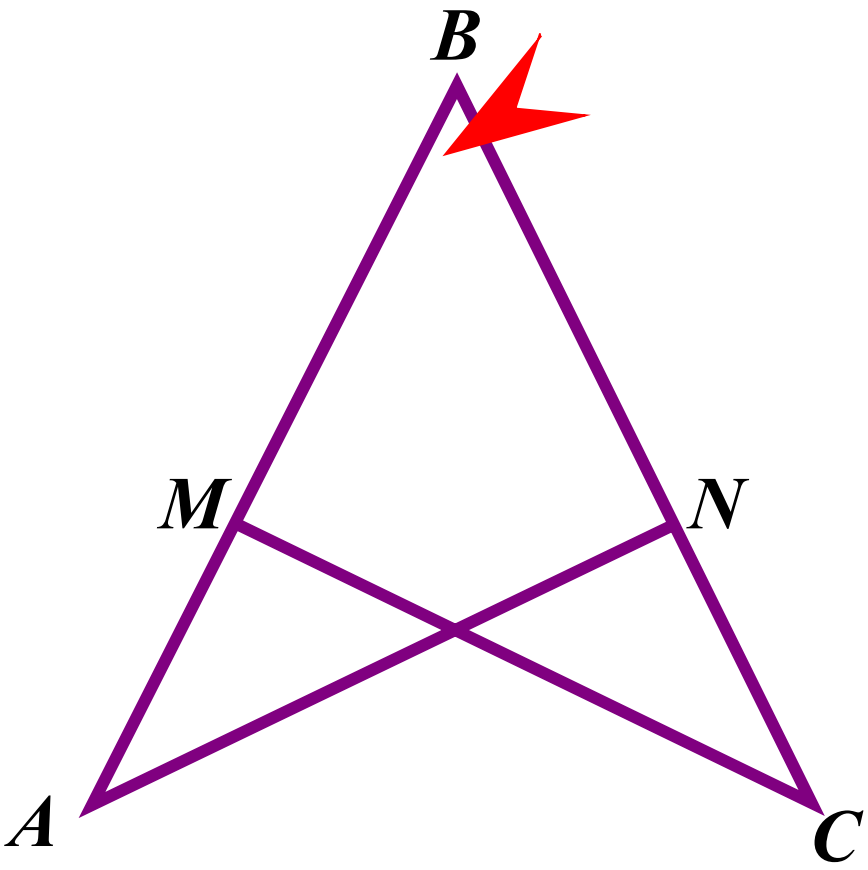

Дано: $AB = CB, \angle A = \angle C$

Доказать: $AM = CN$

Подсказка (2)

Необходимо доказать равенство треугольников *ABN* и *CBM*.

Из равенства треугольников сделать вывод о равенстве элементов

10.

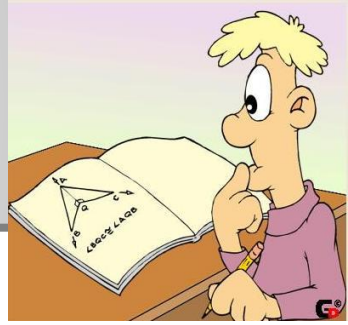

Дано: $\angle 1 = \angle 2, \angle 3 = \angle 4$

Доказать: $AB = DC$

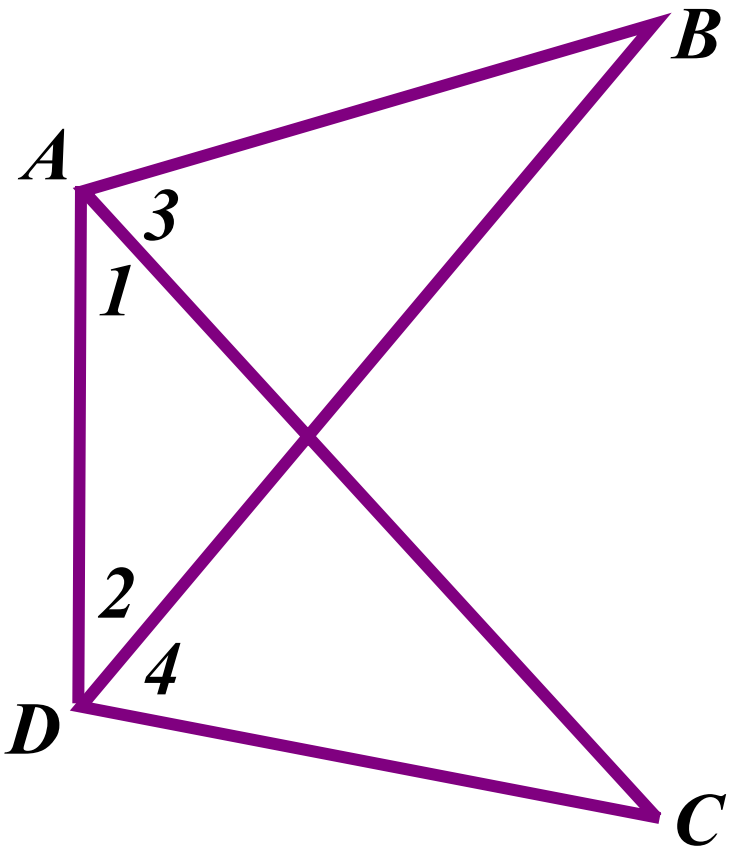

Подсказка (2)

Необходимо доказать равенство треугольников *ABD* и *DCA*.

Обосновать равенство углов *BAD* и *CDA*

$$\Delta ABD = \Delta DCA \Rightarrow AB = DC$$

Вывод

11.

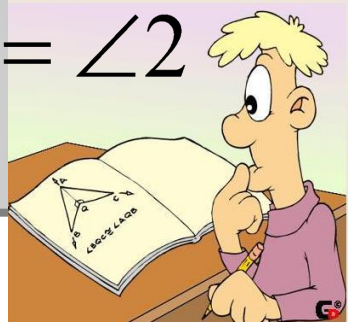

Дано: BD – биссектриса $\angle ABC$, $\angle 1 = \angle 2$

Доказать: $AB = CB$

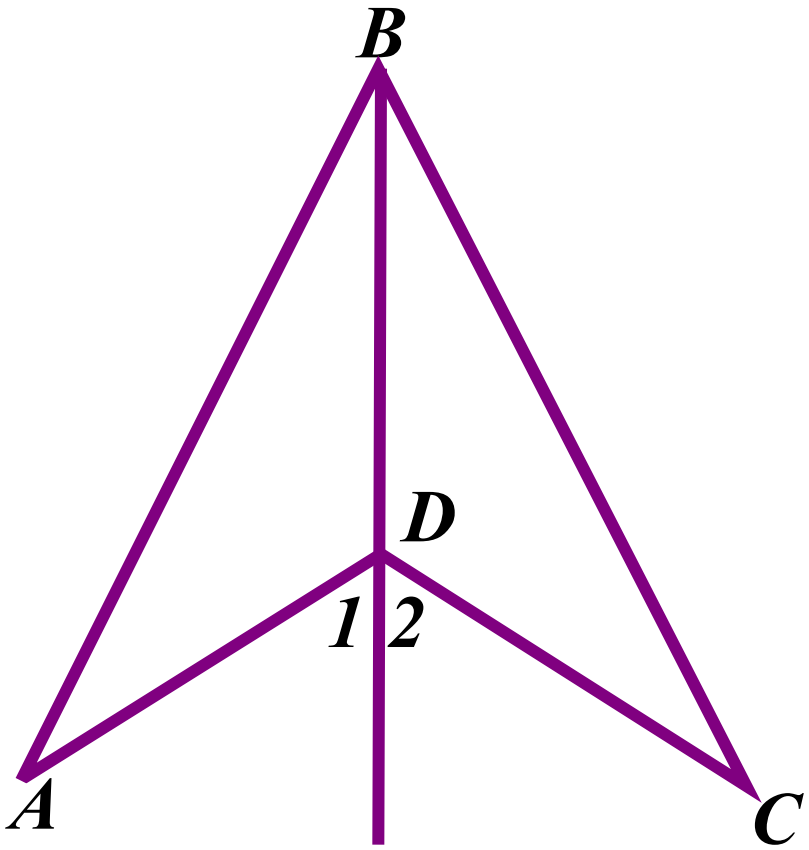

Подсказка (3)

Биссектриса угла?

Два угла равны, если смежные углы равны.

Доказать равенство треугольников *ABD* и *CBD*.

Вывод

$$AB = CB$$

12.

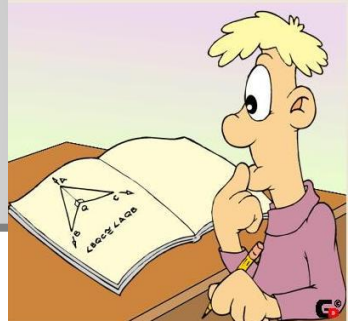

Дано: $AO = OB, \angle 1 = \angle 2$

Доказать: $\angle C = \angle D$

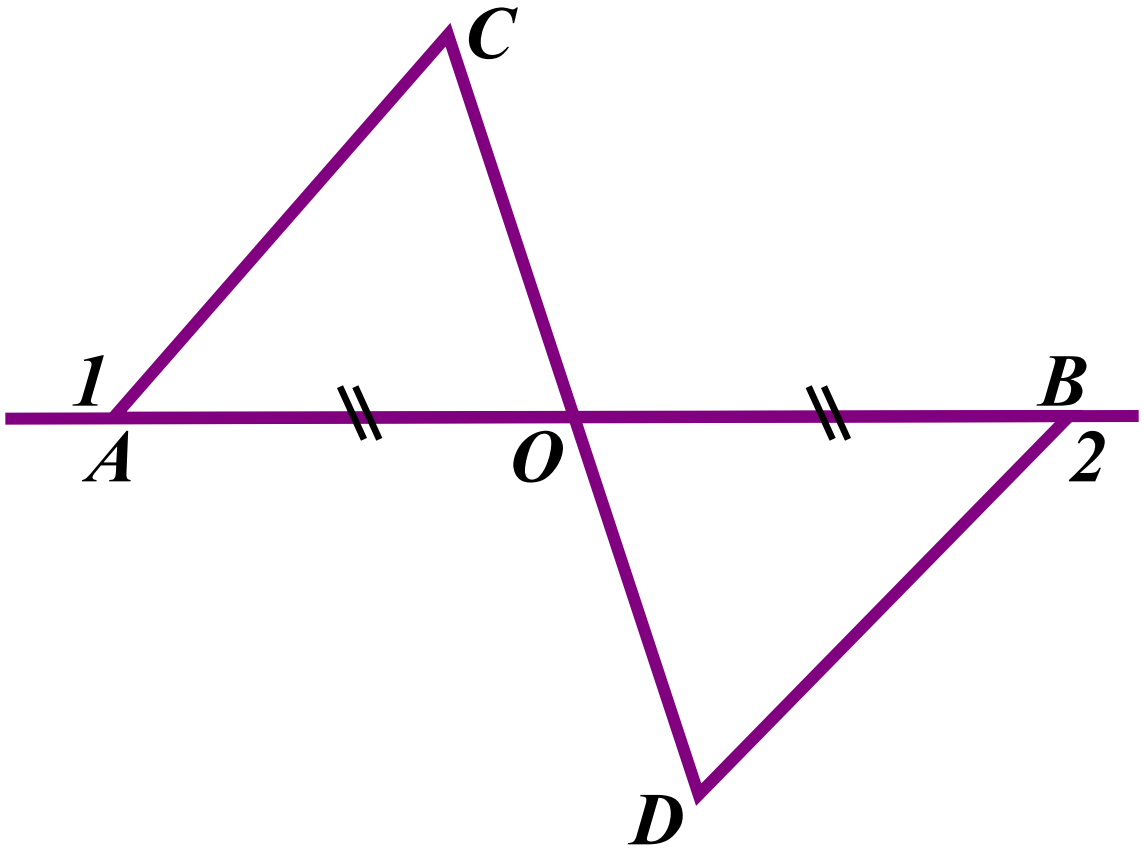

Подсказка (3)

Вертикальные углы

Два угла равны, если смежные углы равны.

Доказать равенство треугольников *ACO* и *BDO*.

Вывод

$\angle C = \angle D$

13.

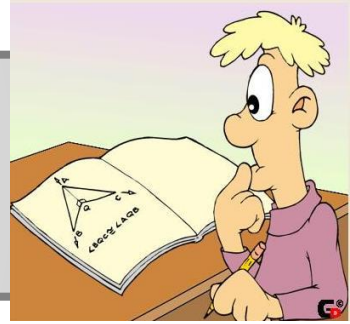

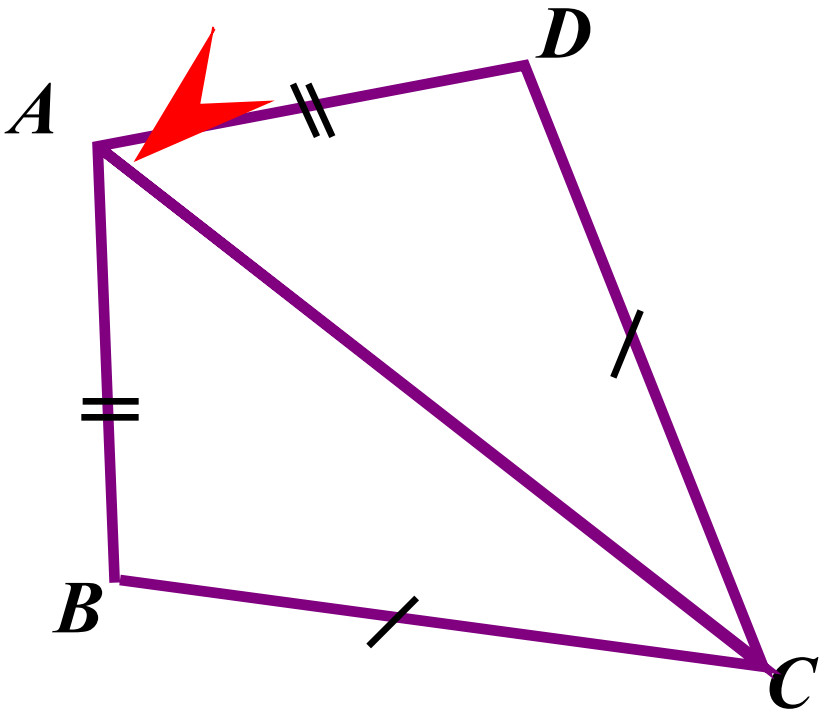

Дано: $AB = AD, BC = DC$

Доказать: $\Delta ABC = \Delta ADC$

Подсказка (2)

Доказать равенство треугольников

$$\Delta ABC = \Delta ADC$$

Вывод

По трём сторонам.

14.

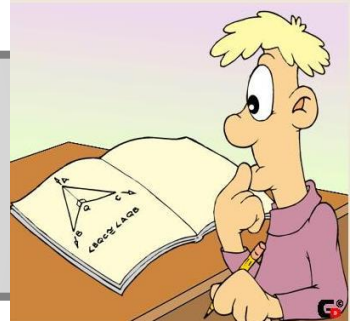

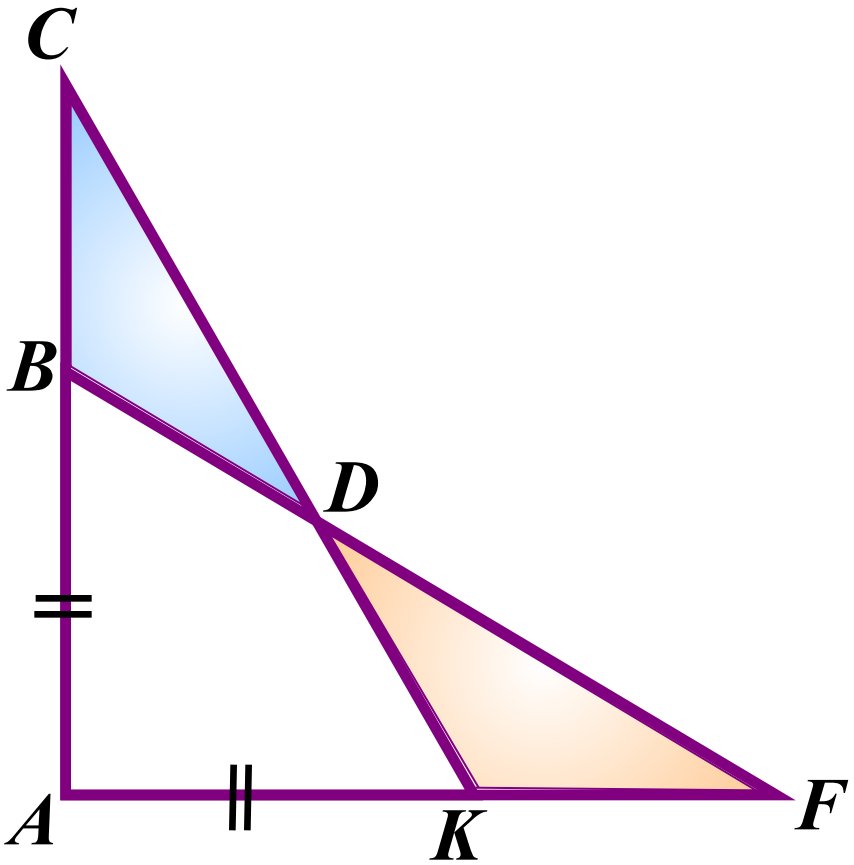

Дано: $AB = AK, \Delta BCD = \Delta KFD$

Доказать: $\Delta ACK = \Delta AFB$

Подсказка (2)

Какие выводы можно сделать из равенства треугольников?

Доказать равенство треугольников *ACK* и *AFB*.

$$\Delta ACK = \Delta AFB$$

Вывод

По трём сторонам.

15.

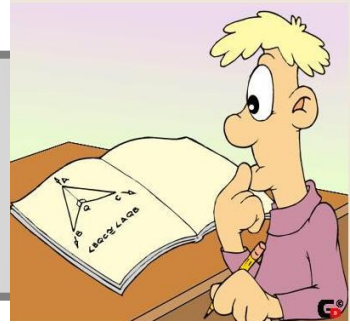

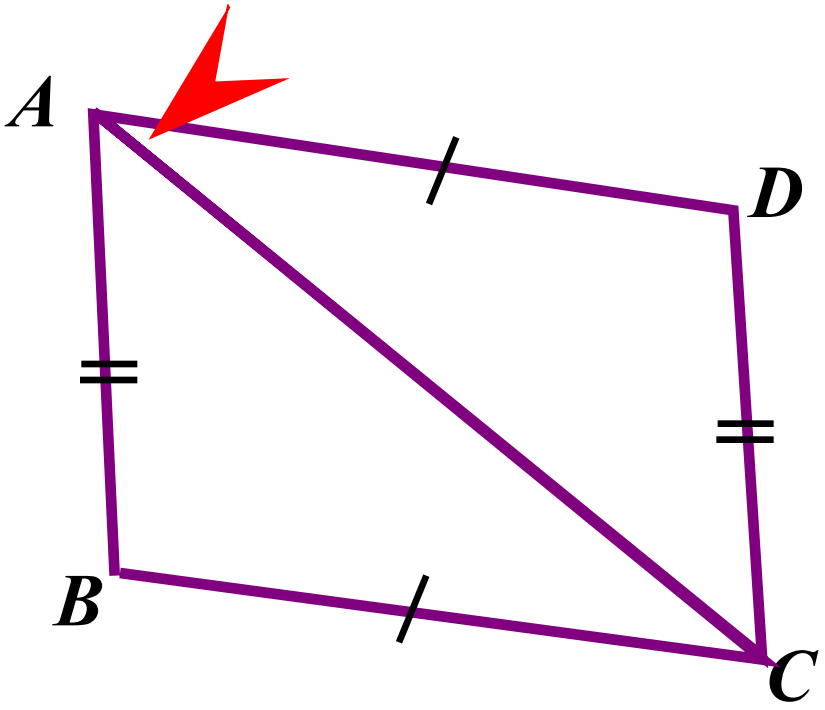

Дано: $P_{ABC} = 15см, P_{ABCD} = 18см$

Найти: AC

Подсказка (3)

Доказать равенство Треугольников *ABC* и *CDA*.

Что называют периметром треугольника?

Ответ

$$AC = 6см$$

16.

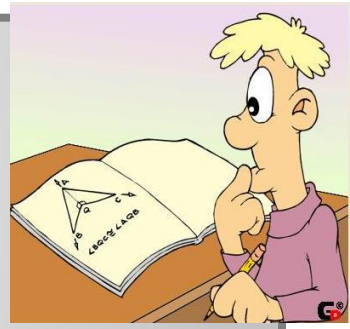

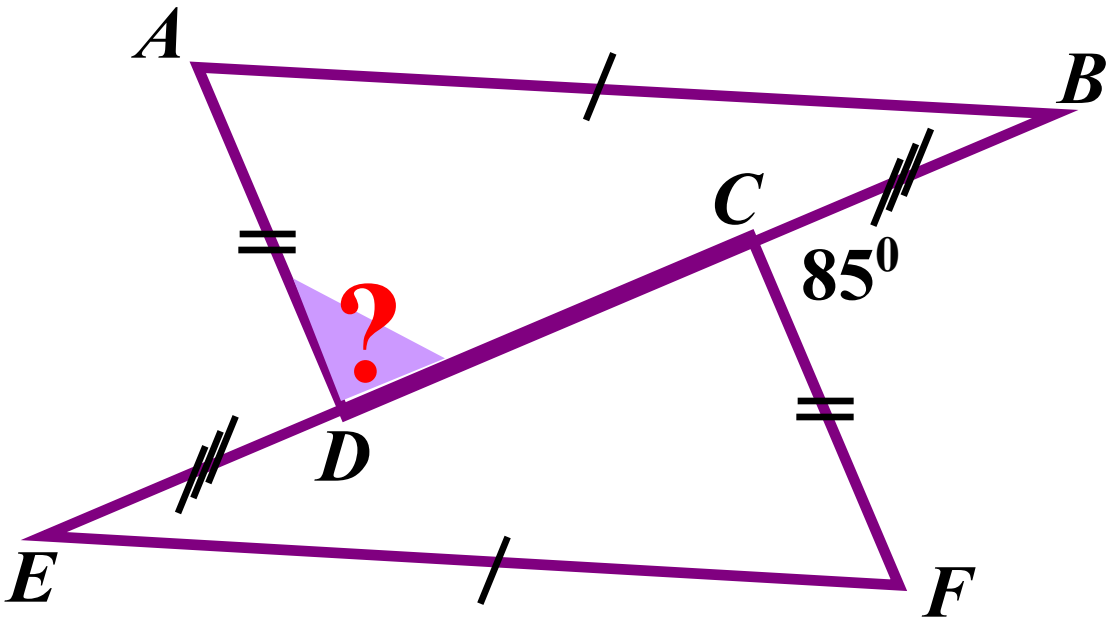

Дано: $AB = EF, CA, CF = AD, CB =$
$\angle BCF = 85^0$

Найти: $\angle ADB$

Подсказка (3)

Доказать равенство треугольников *ADB* и *FCE*

Какой вывод можно сделать из равенства треугольников?

Смежные углы?

Ответ

$\angle ADB = 95^0$

17.

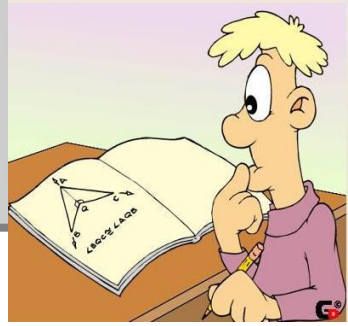

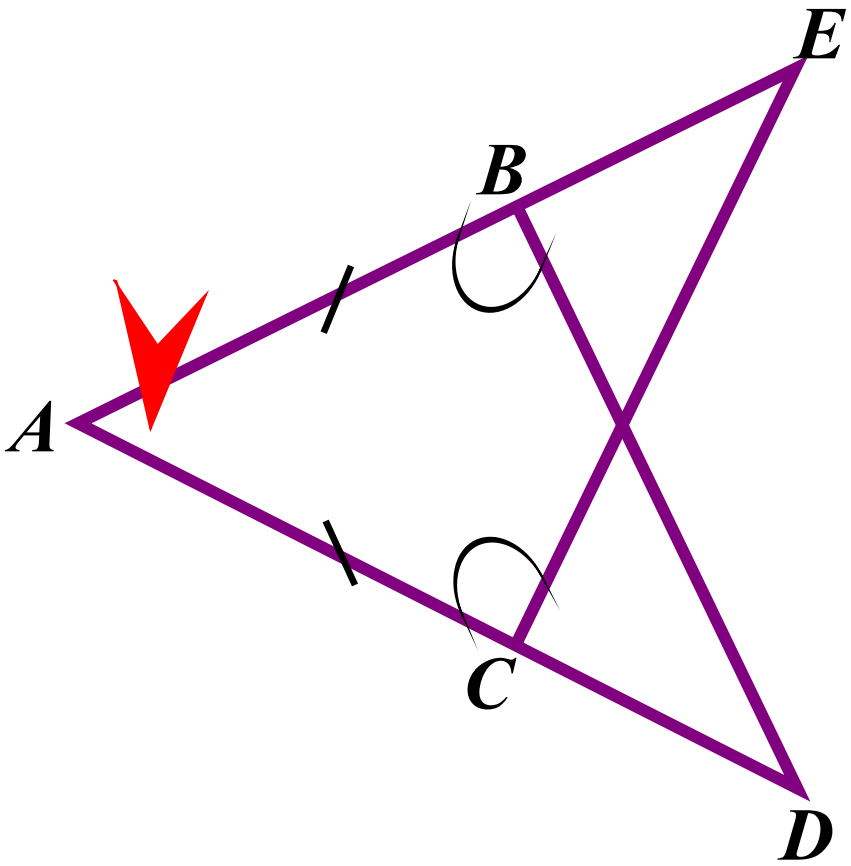

Дано: $AB = AC, \angle ACE = \angle ABD$

Доказать: $\Delta ACE = \Delta ABD$

Подсказка (2)

Доказать равенство Треугольников *ABD* и *ACE*.

$$\Delta ACE = \Delta ABB$$

Вывод

По стороне и прилежащим к ней углам.

18.

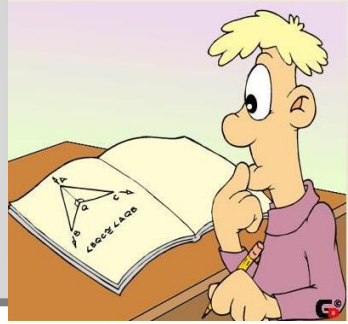

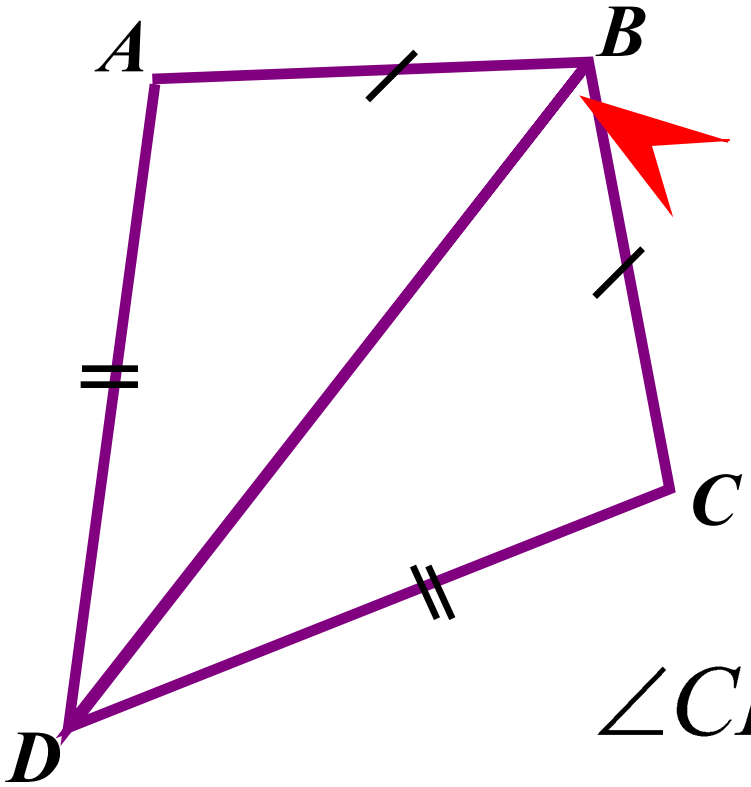

Дано: $AB = BC, AD = DC$

$\angle ABD = 63^0, \angle ADB = 37^0$

Найти: $\angle CBD, \angle CDB$

Подсказка (2)

Доказать равенство треугольников

$$\angle CBD = \angle ABD = 63^0$$

$$\angle CDB = \angle ADB = 37^0$$

Ответ

Решение задач по готовым чертежам.

Необходимо по рисунку записать условие задачи и ответить на поставленный вопрос.
В задачах подсказки отсутствуют.

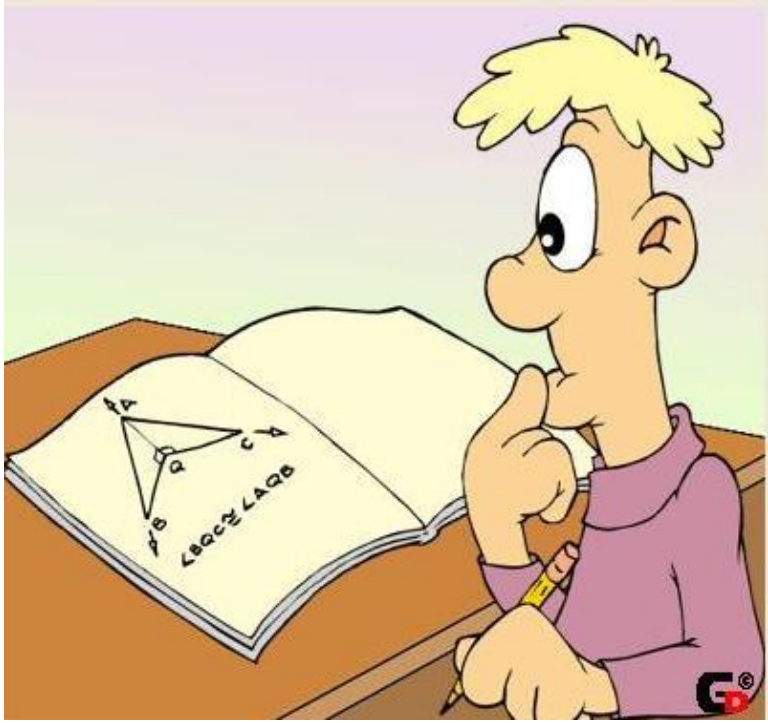

19 20 21 22

19.

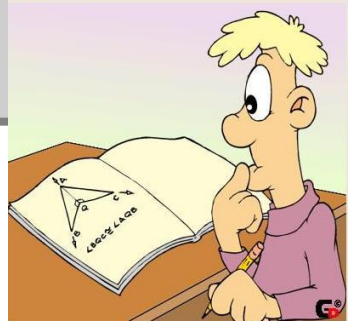

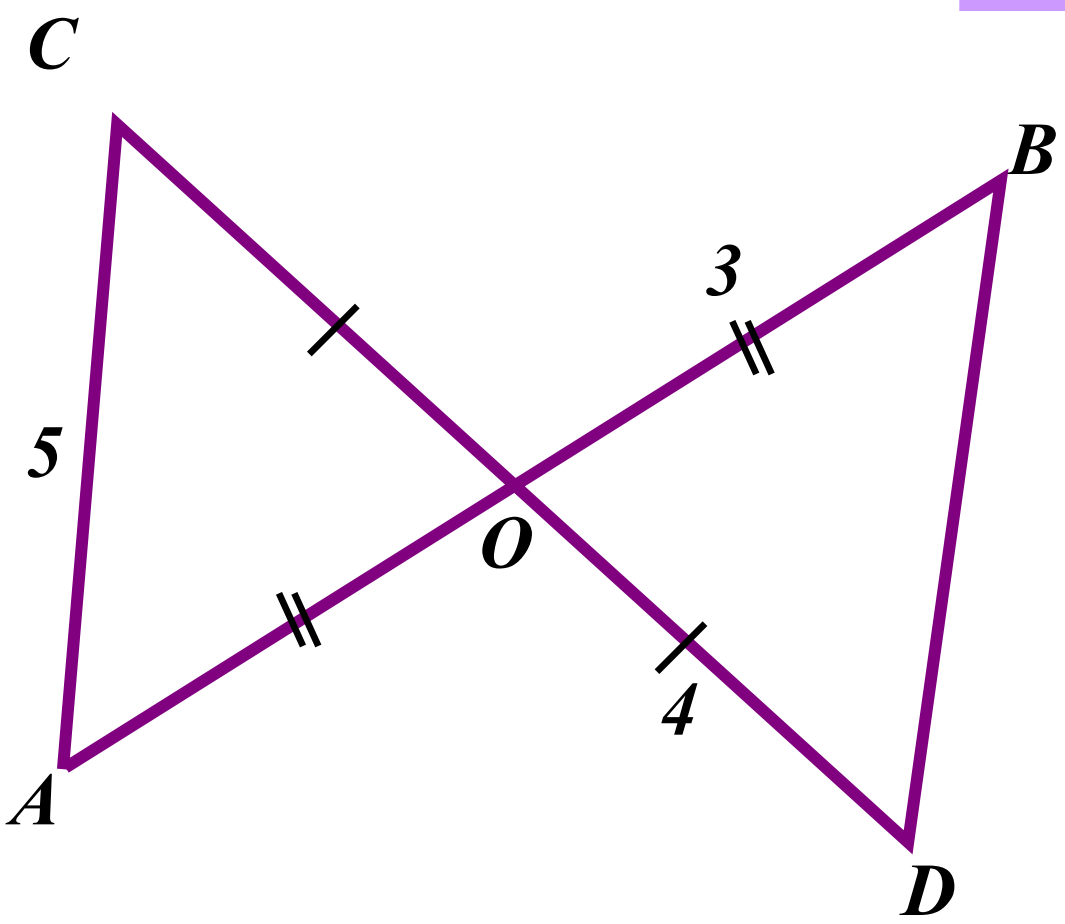

Найти: P_{CAO}

20.

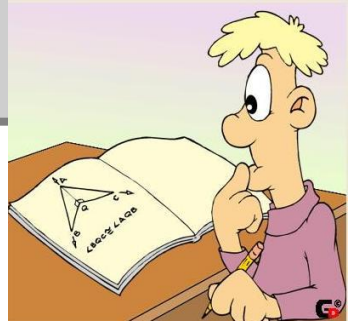

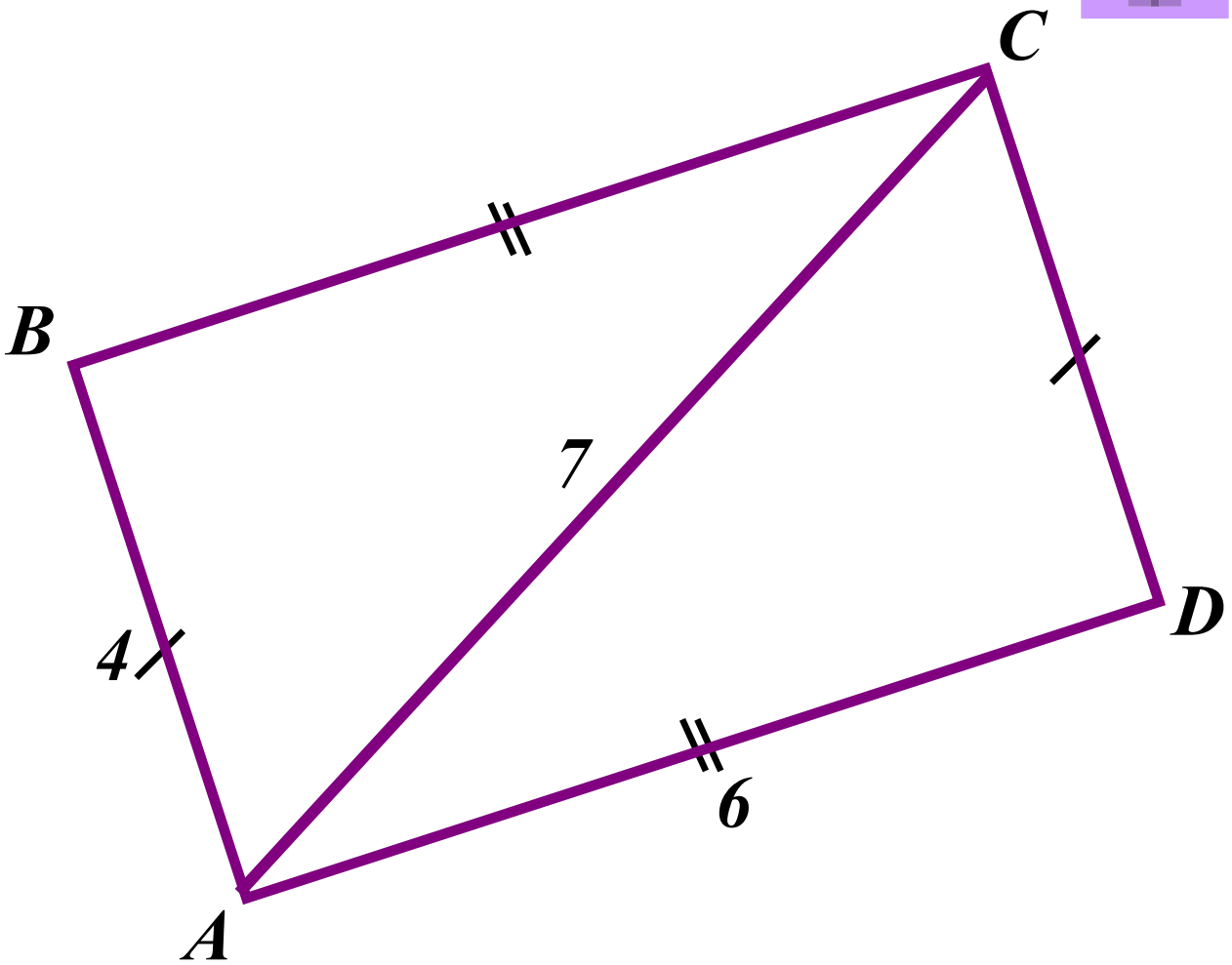

Найти: P_{ADC}

21.

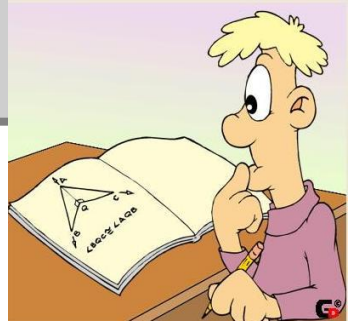

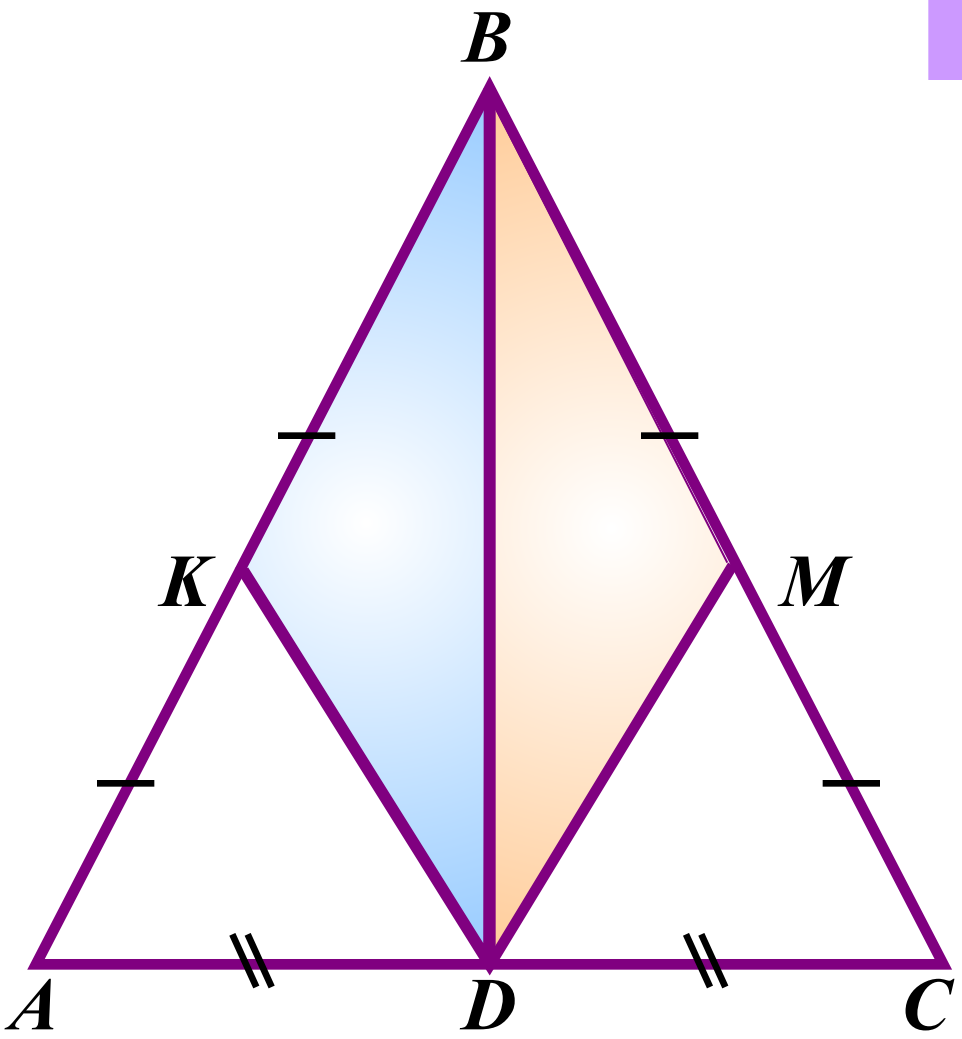

Доказать: $\Delta BKD = \Delta BMD$

22.

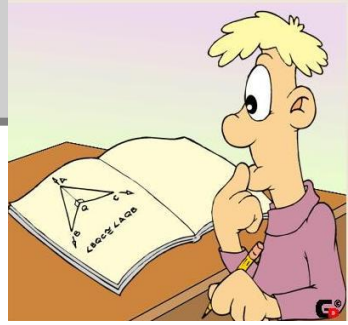

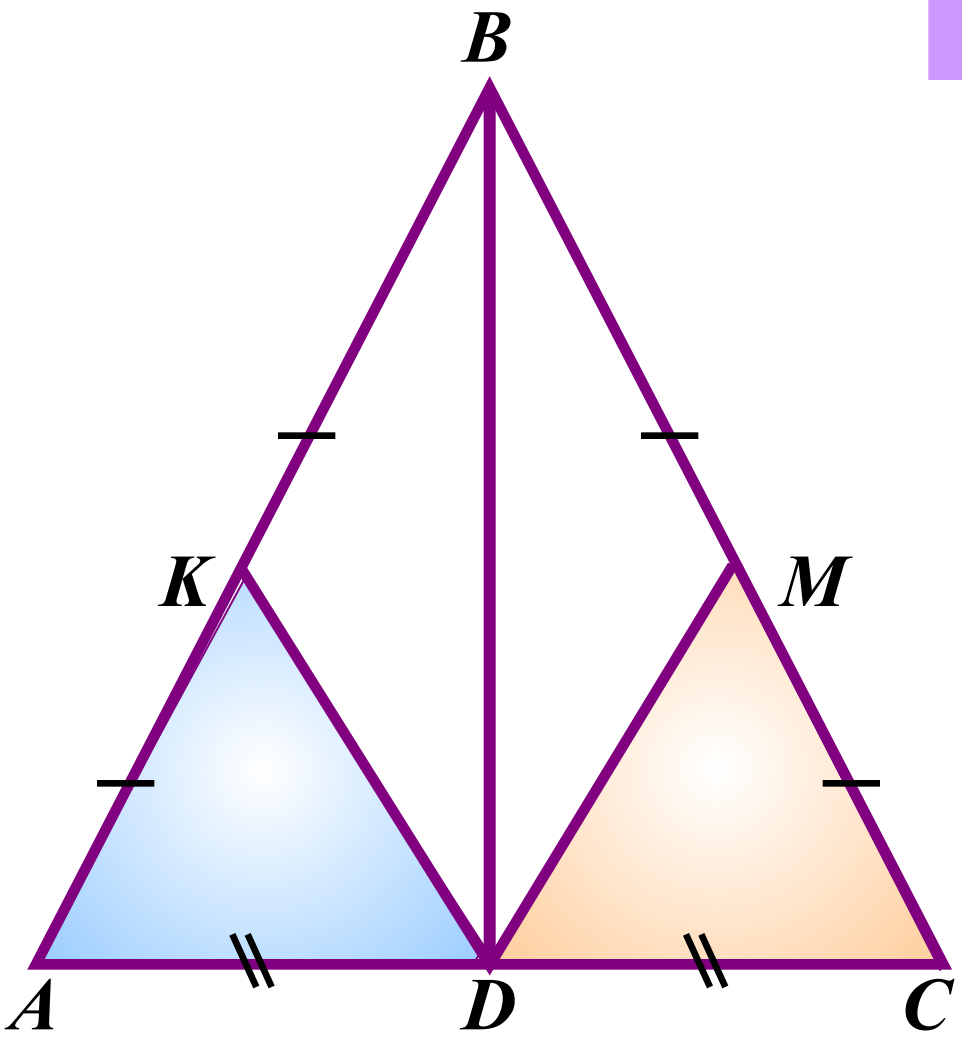

Доказать: $\Delta AKD = \Delta CMD$

23.

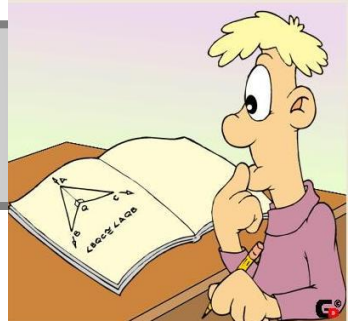

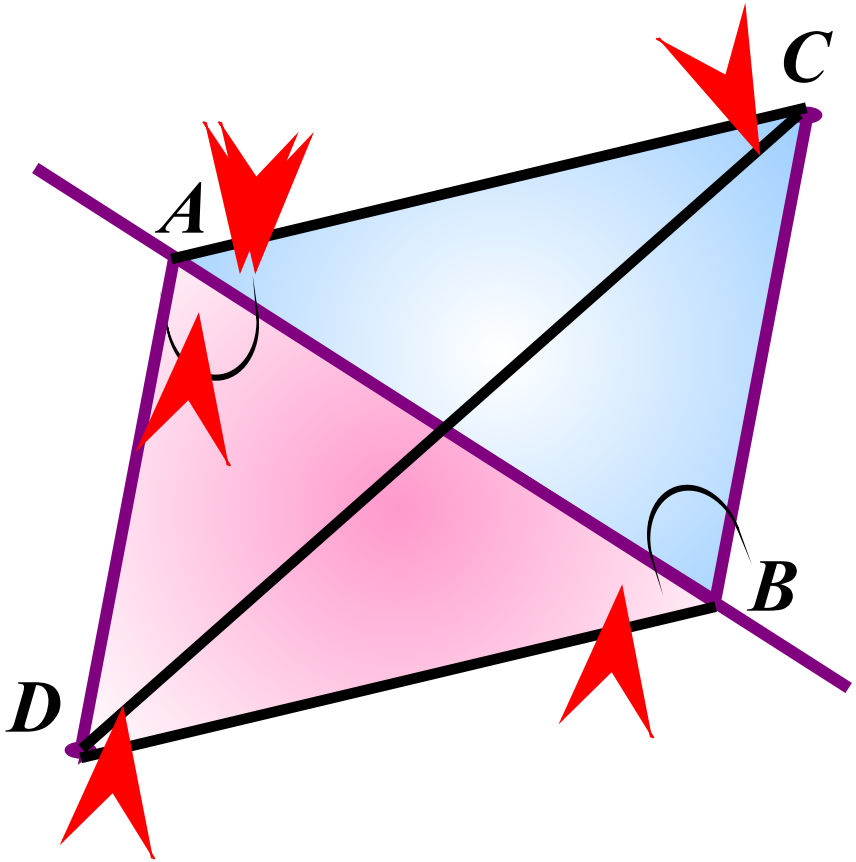

Какие из высказываний верные?

Подсказки

$\Delta CAD = \Delta BDA$ **1.**

$\angle DBA = \angle CAB$ **2.**

$\angle BAD = \angle BAC$ **3.**

$\angle ADB = \angle BCA$ **4.**

24.

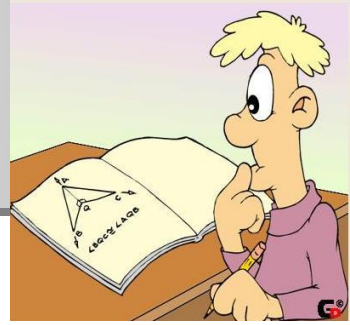

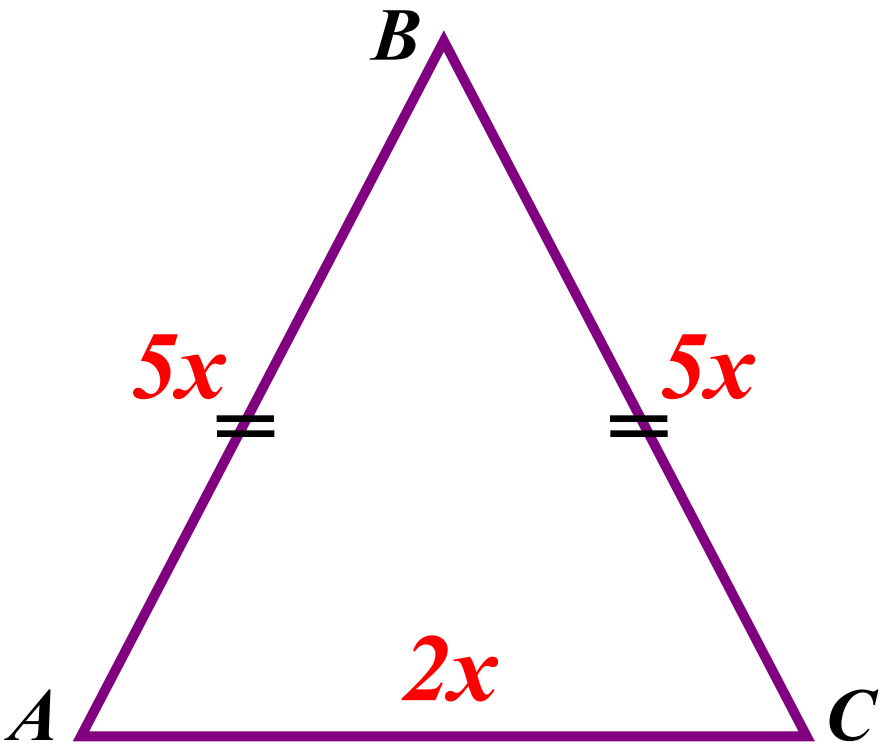

Дано: ΔABC – равнобедренный

$P_{ABC} = 48$см, $AB : AC = 5 : 2$

Найти стороны треугольника.

Подсказка (2)

Определение равнобедренного треугольника?

Что называют периметром треугольника?

Ответ

$AB = CB = 20$см

$AC = 8$см

25.

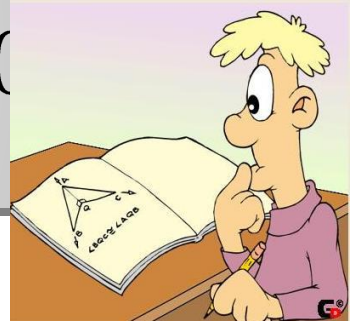

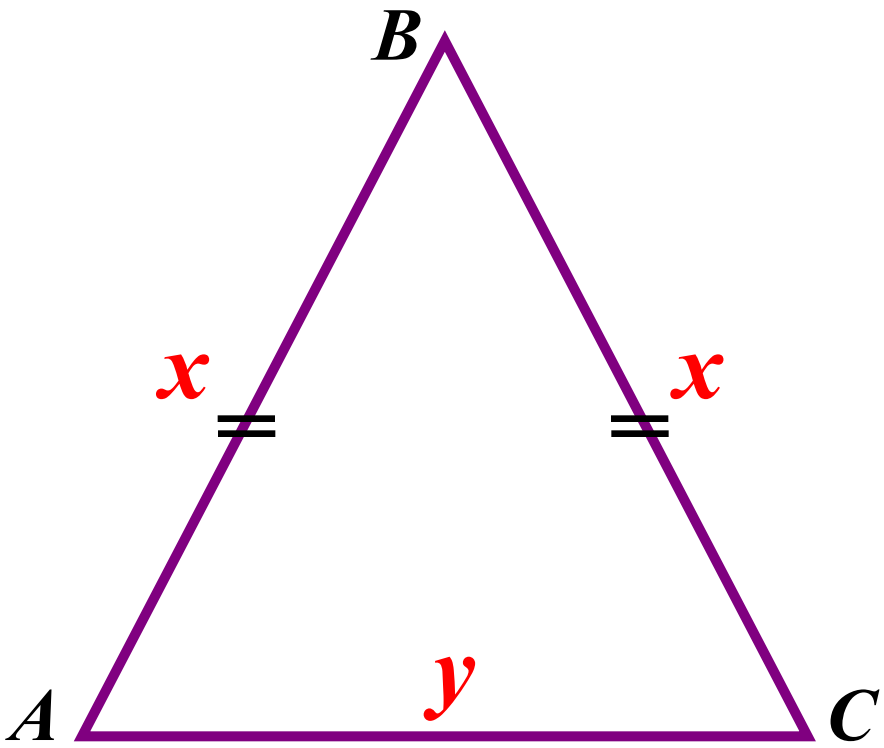

Дано: ΔABC – равнобедренный
$P_{ABC} > AC$ в 4раза, $P_{ABC} > AB$ на 1(
Найти стороны треугольника.

Подсказка (2)

Что называют периметром треугольника?

Составить и решить систему уравнений.

Ответ

$6см, 6см, 4см$

26.

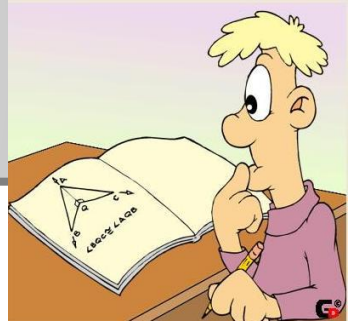

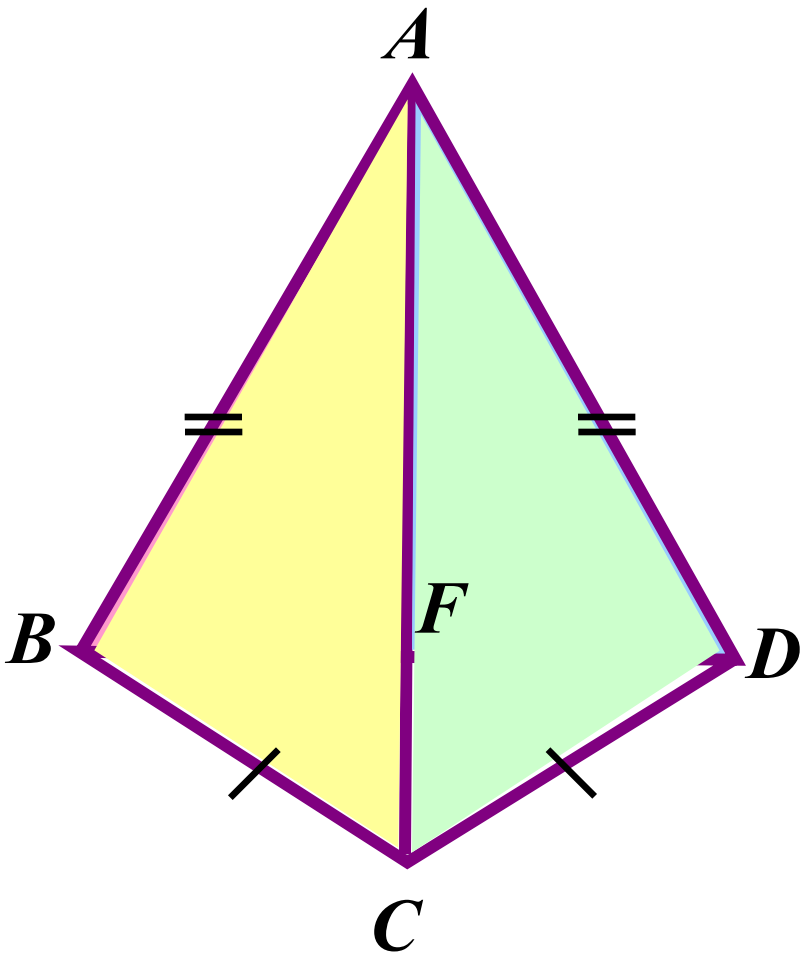

Дано: $AB = AD, BC = DC$

Доказать: $AC \perp BD$

Подсказка (3)

Доказать равенство треугольников *ABC* и *ADC*.

Доказать равенство треугольников *ABF* и *ADF*.

Другое решение?

Периметр треугольника.

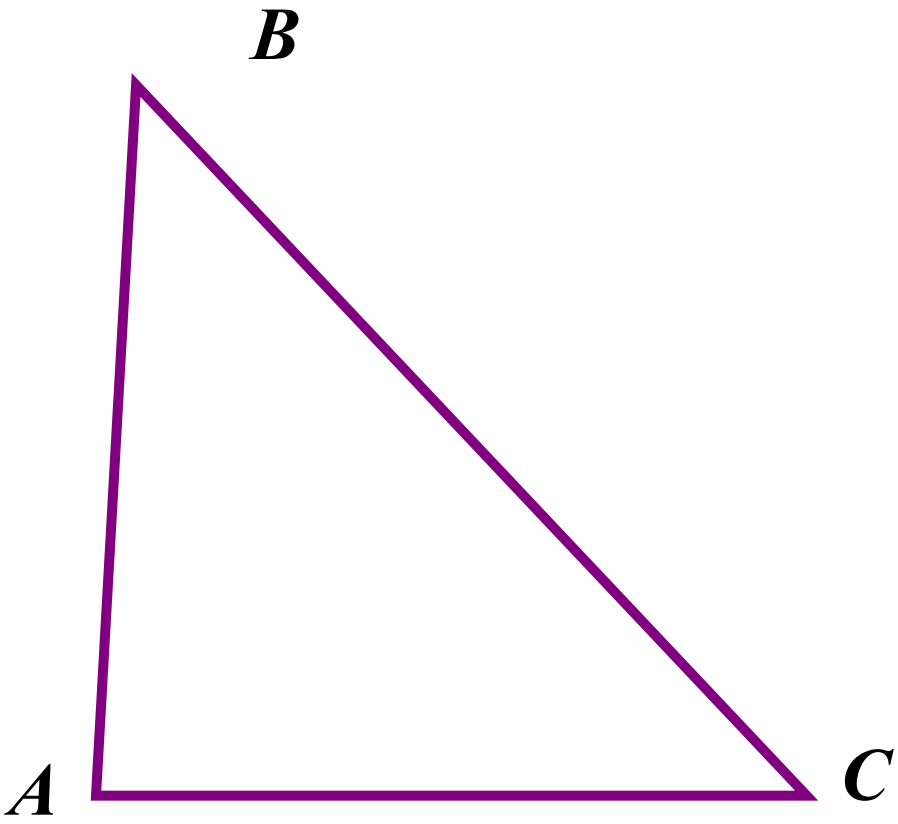

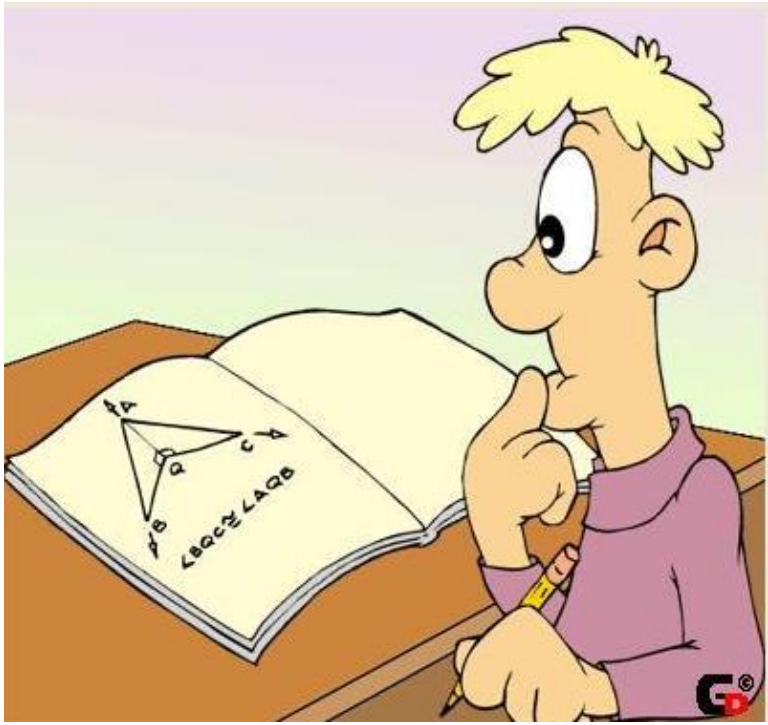

$$P_{ABC} = AB + BC + AC$$

Используемые ресурсы:

1. Н.Ф.Гаврилова «Поурочные разработки по геометрии 7 класс. Универсальное издание. Москва «Вако» 2006г.

2. Картинка: http://matematikagpl.ucoz.ru/2.jpg

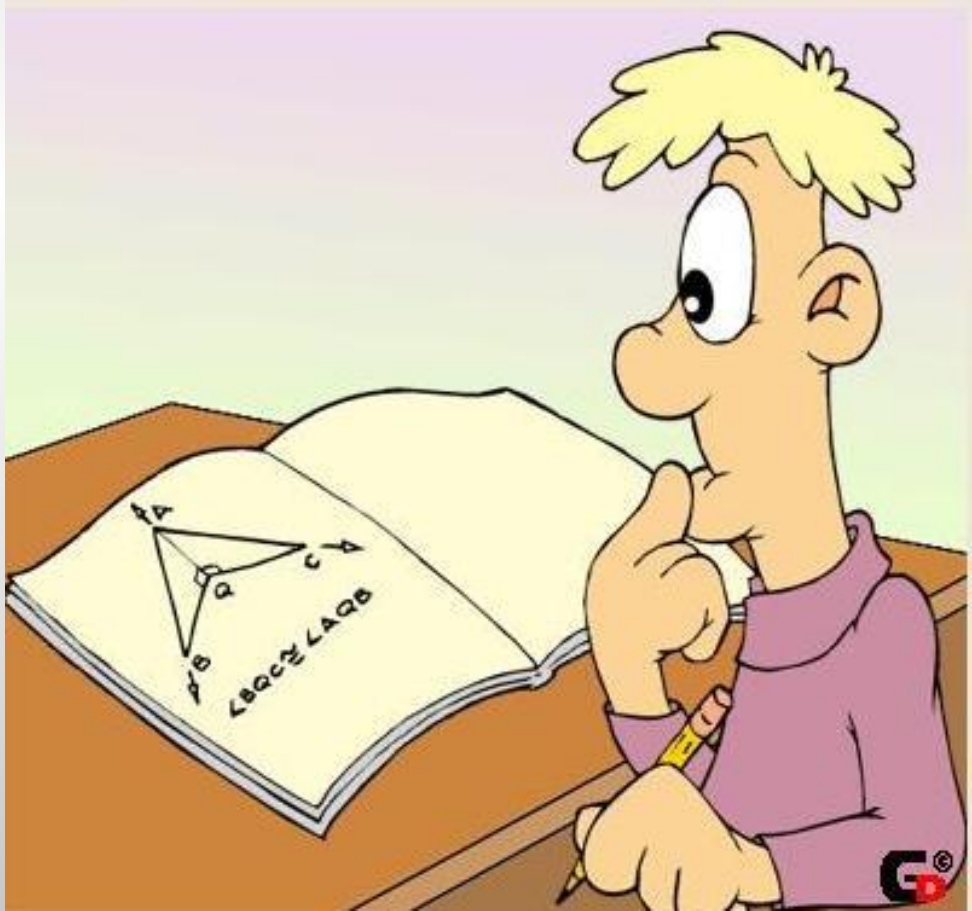