Закрепление знаний табличного умножения и деления

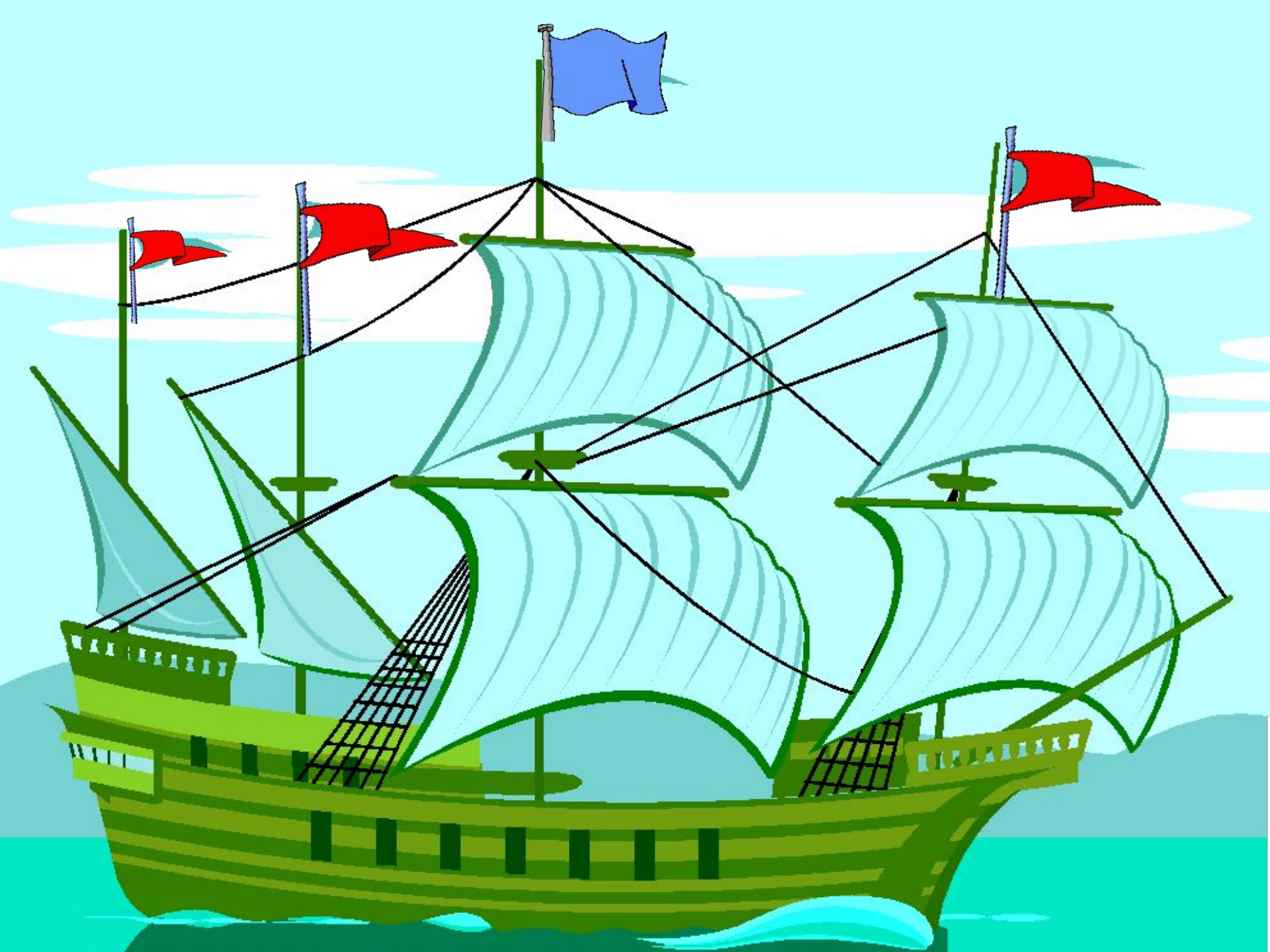

Устный счет

Арифметический диктант

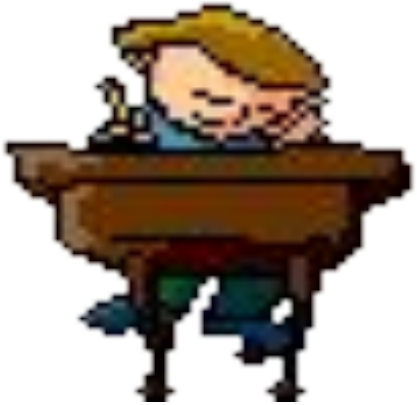

Устный счет

Проверяем!

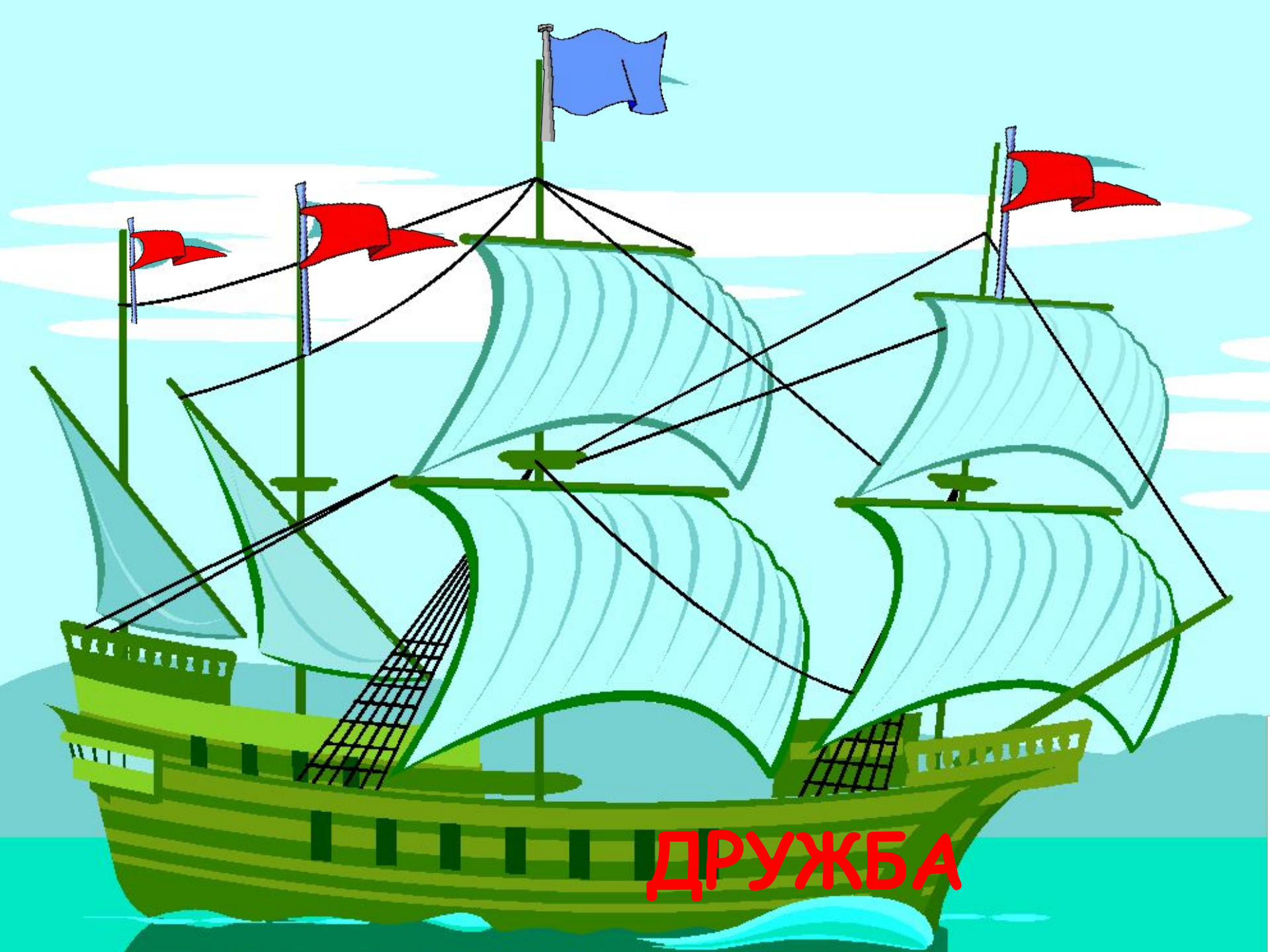

10, 28, 80, 20, 9, 18.

Р Б А Ж Д У

9, 10, 18, 20, 28, 80.

Д Р У Ж Б А

ДРУЖБА

Круговые примеры.

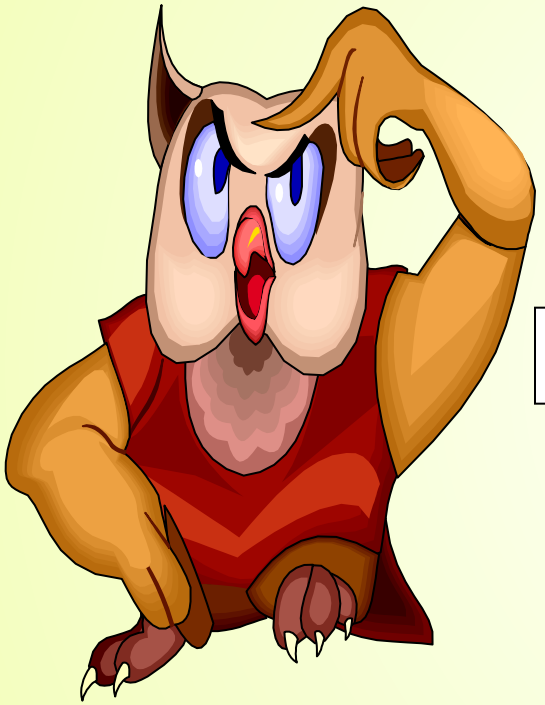

3+20

21+17

40+20

53-50

23+10

60-7

32+8

38-6

33-12

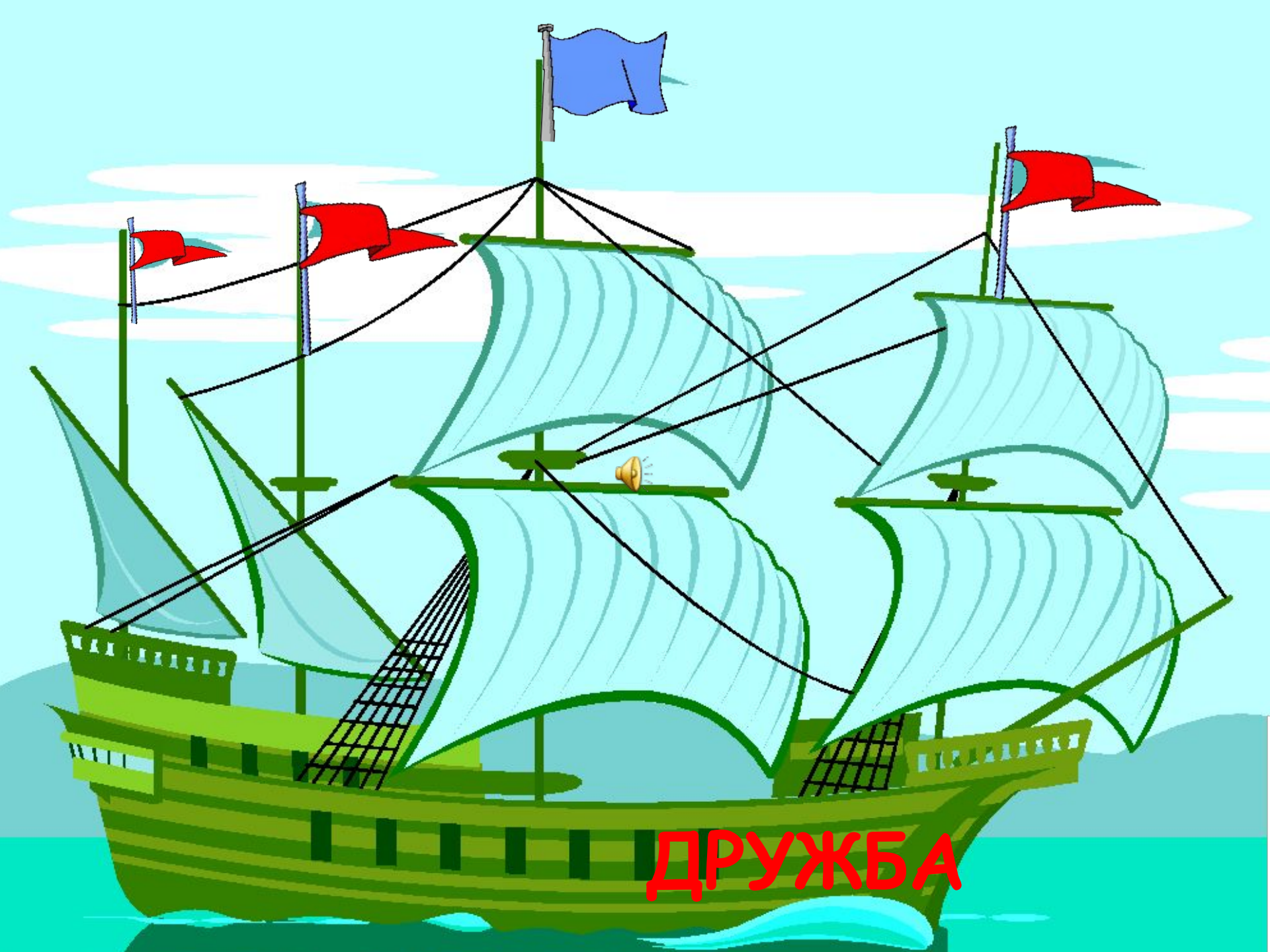
ДРУЖБА

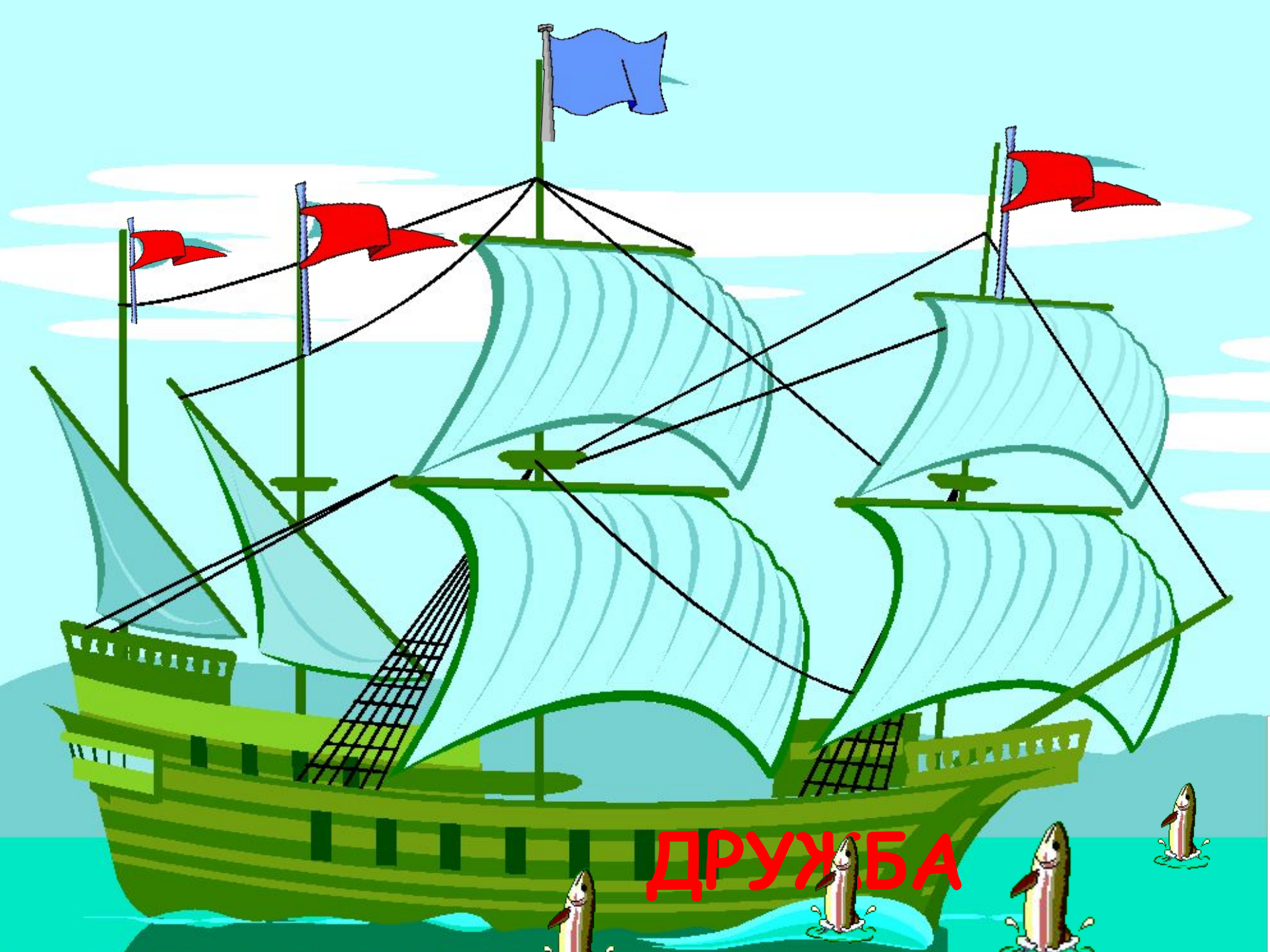
ДРУЖБА

«Рыбалка»

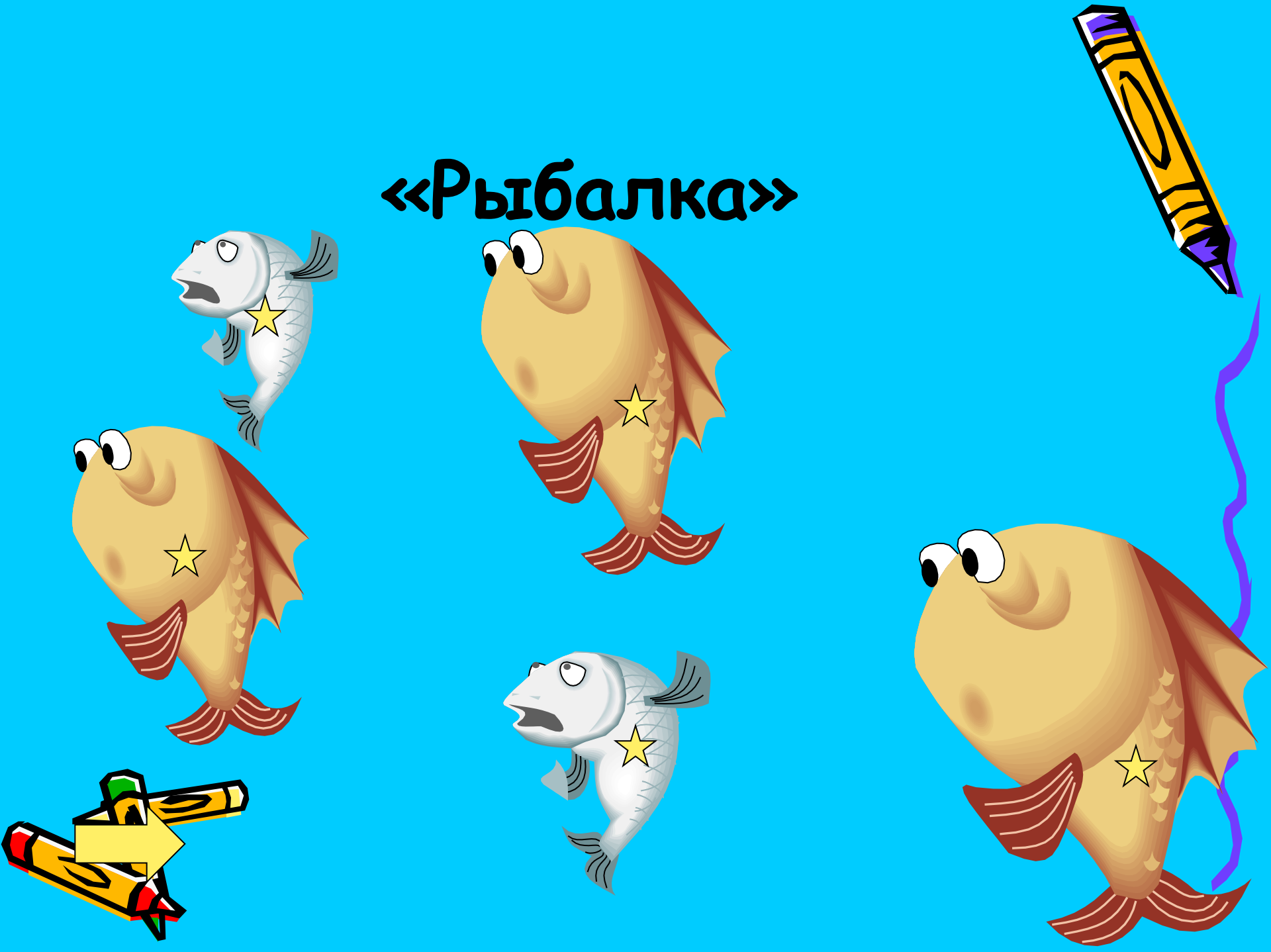

Задача

- На воде плавали 5 чаек, а в небе летало в 4 раза больше. Сколько чаек летало в небе?

Задача

- **Петя нарисовал 30 корабликов, а Лена в 3 раза меньше. Сколько корабликов нарисовала Лена?**

Задача

- У Оли в аквариуме 8 рыбок, а у Светы в 2 раза больше. Сколько рыбок у Светы в аквариуме?

Задача

- **У Димы в коллекции 28 ракушек, а у Саши в 4 раза меньше. Сколько ракушек у Саши?**

Задача

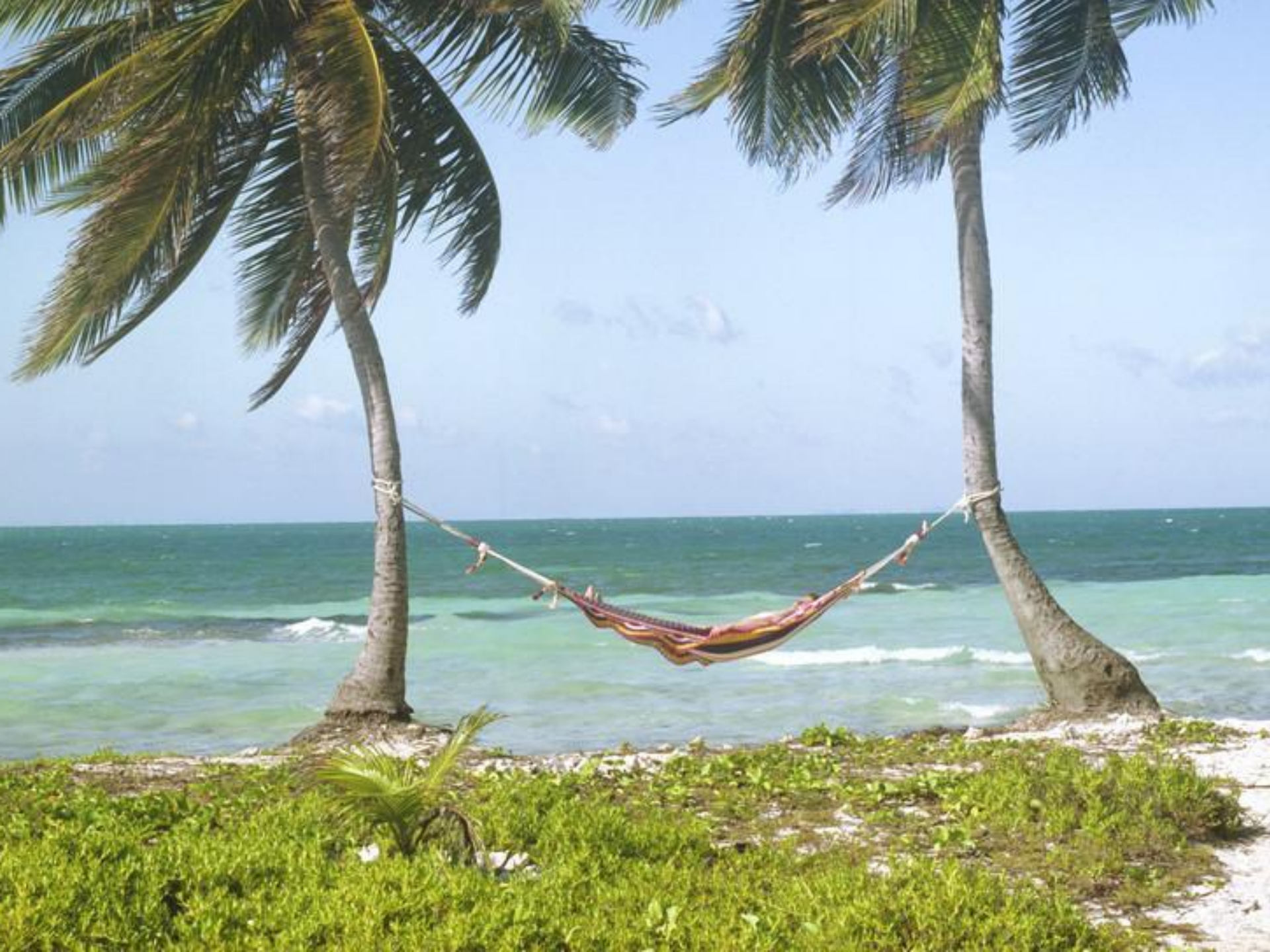

- **У одного осьминога 8 ног. Сколько ног у 4 осьминогов?**

Отдохнём?

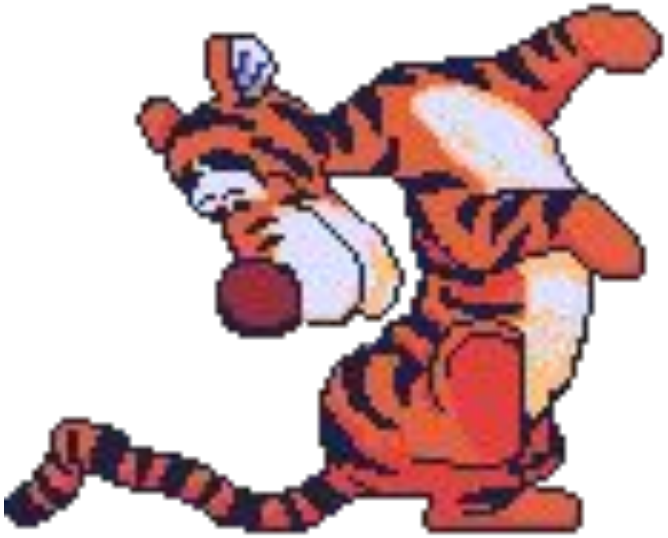

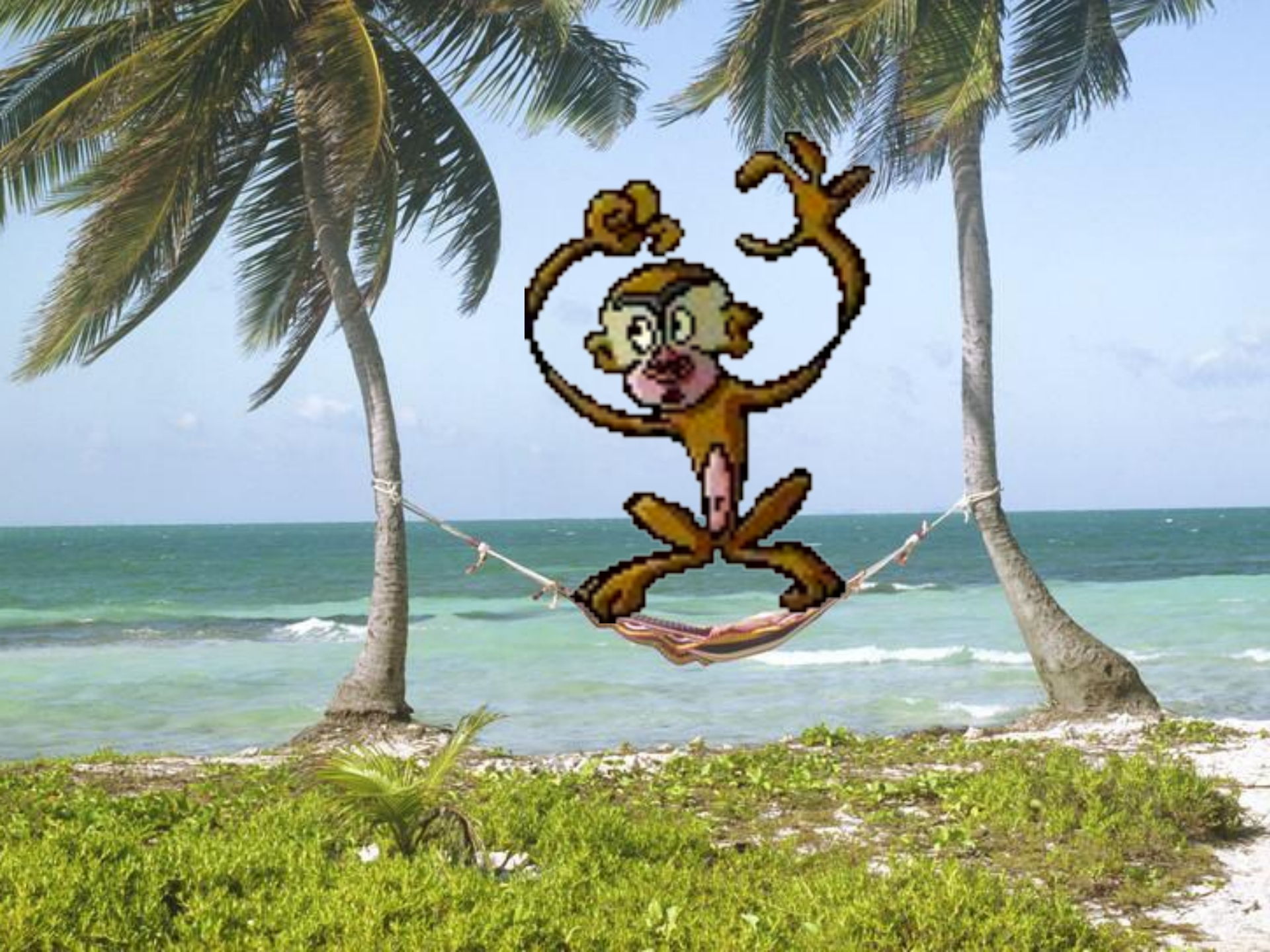

ПРОВЕРКА ЗНАНИЙ

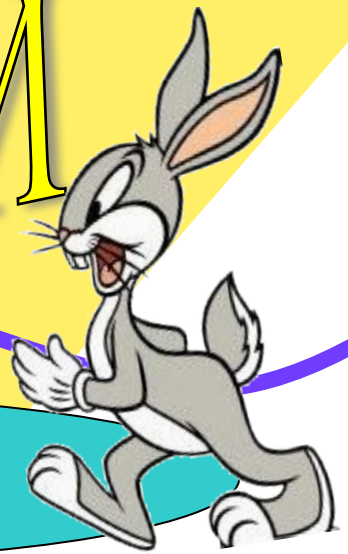

приступить

42

56

0

35

28

7 · 3 = ?

63

21

7

49

14

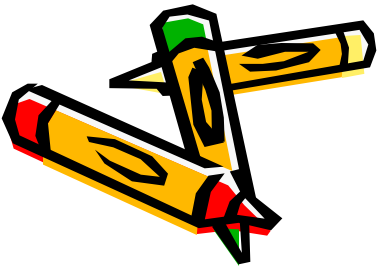

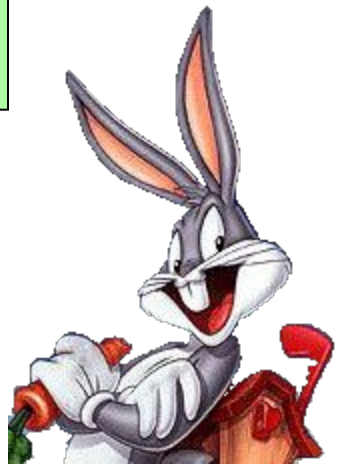

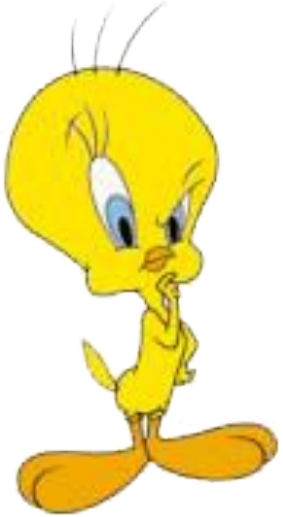

Неверно!

ВЕРНУТЬСЯ К ПРИМЕРУ

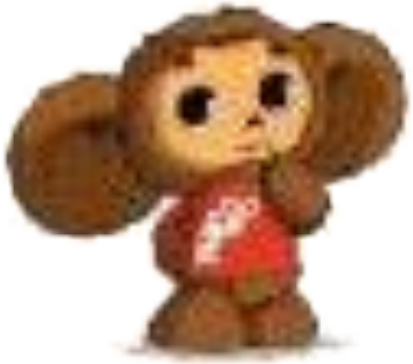

СЛЕДУЮЩИЙ
ПРИМЕР

48

56

72

32

8

8 · 2 = ?

64

24

0

40

16

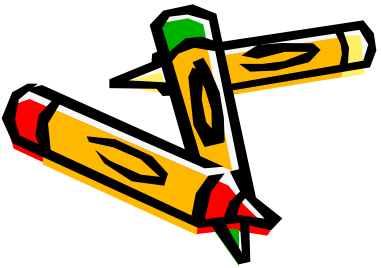

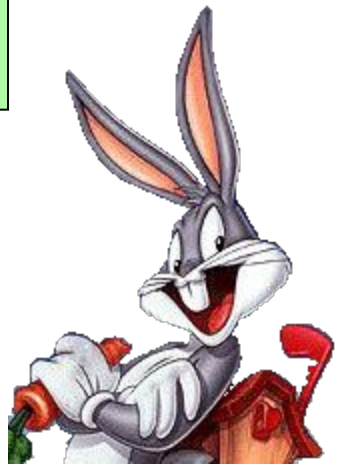

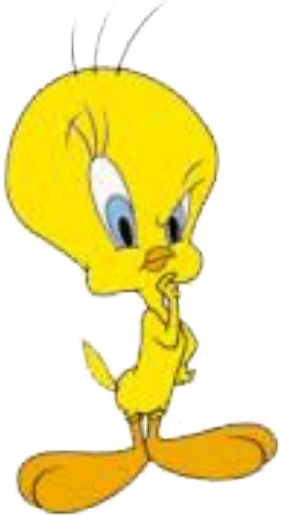

Неверно!

ВЕРНУТЬСЯ К ПРИМЕРУ

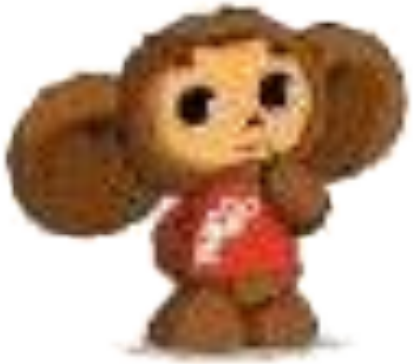

СЛЕДУЮЩИЙ ПРИМЕР

20

30

10

25

15

5 · 2 = ?

5

40

35

0

45

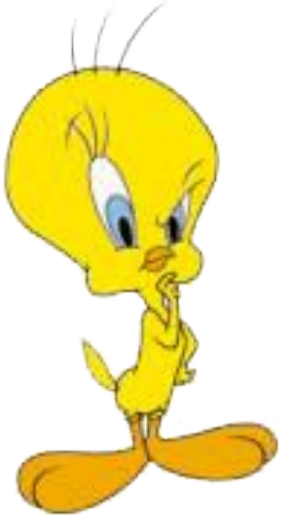

Неверно!

ВЕРНУТЬСЯ К ПРИМЕРУ

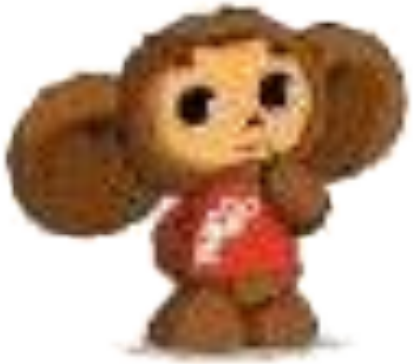

СЛЕДУЮЩИЙ ПРИМЕР

20

30

10

25

15

5 · 5 = ?

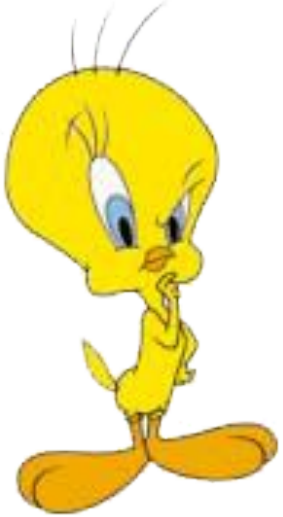

5

40

35

0

45

Неверно!

ВЕРНУТЬСЯ К ПРИМЕРУ

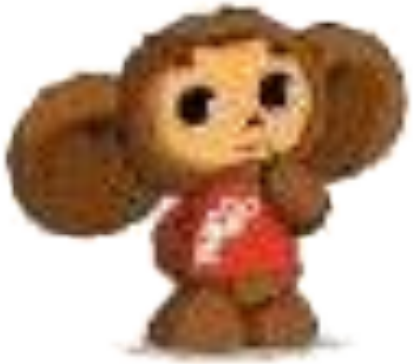

СЛЕДУЮЩИЙ ПРИМЕР

81

72

36

0

45

9 · 3 = ?

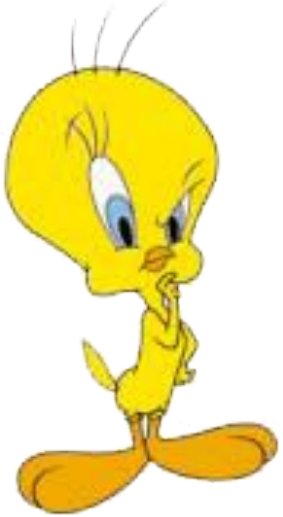

63

54

27

9

18

Неверно!

ВЕРНУТЬСЯ К ПРИМЕРУ

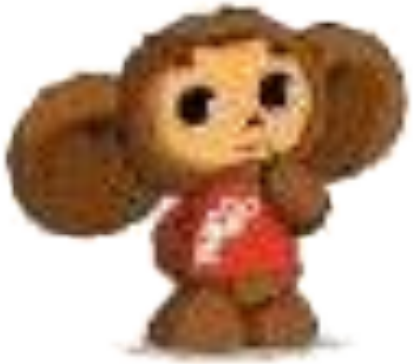

СЛЕДУЮЩИЙ ПРИМЕР

20

30

10

25

15

5 · 8 = ?

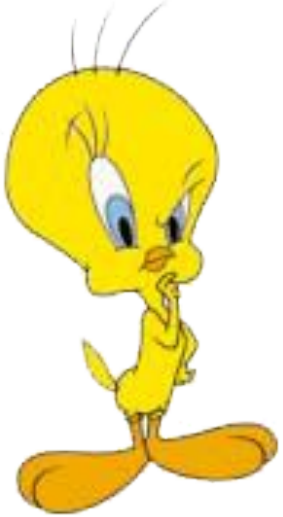

5

40

35

0

45

Неверно!

ВЕРНУТЬСЯ К ПРИМЕРУ

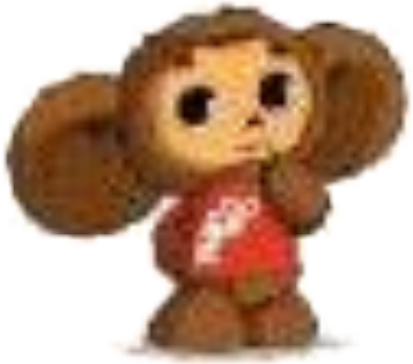

СЛЕДУЮЩИЙ ПРИМЕР

42

30

12

36

18

6 · 3 = ?

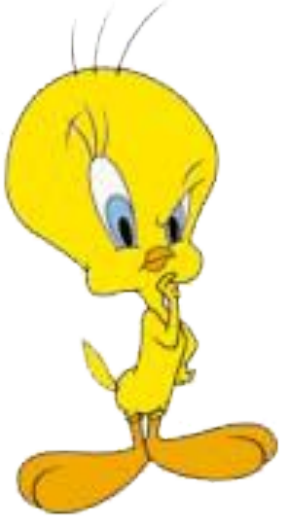

6

24

54

0

48

Неверно!

ВЕРНУТЬСЯ К ПРИМЕРУ

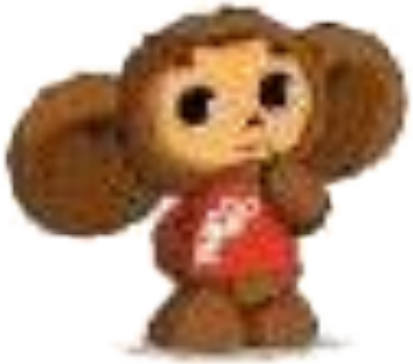

СЛЕДУЮЩИЙ ПРИМЕР

20

30

10

25

15

5 · 7 = ?

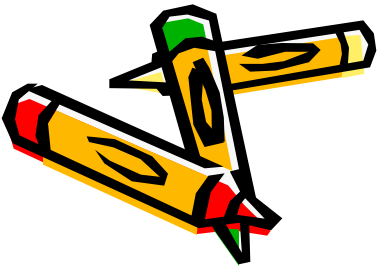

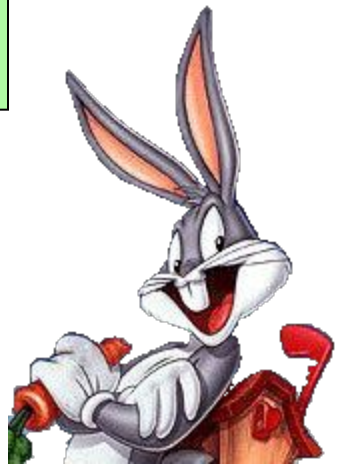

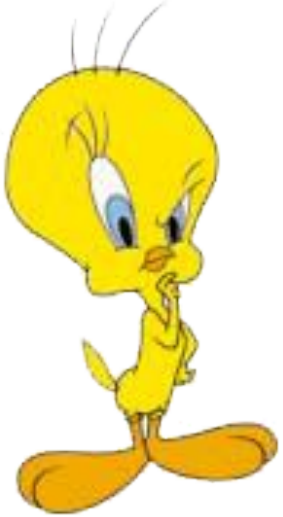

5

40

35

0

45

Неверно!

ВЕРНУТЬСЯ К ПРИМЕРУ

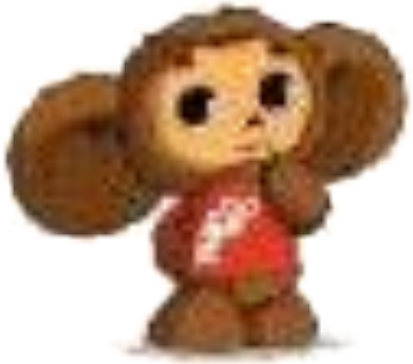

СЛЕДУЮЩИЙ ПРИМЕР

48

56

72

32

8

8 · 3 = ?

64

24

0

40

16

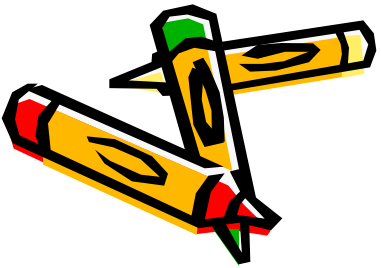

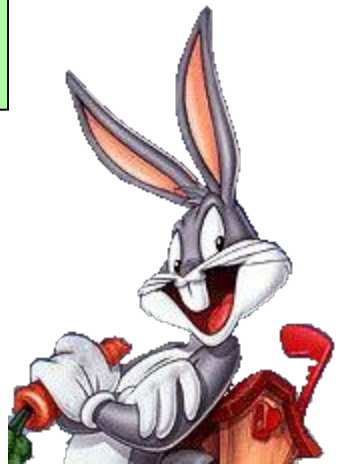

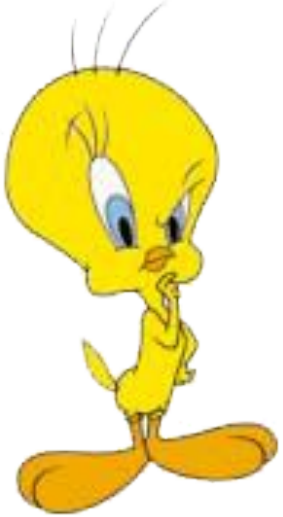

Неверно!

ВЕРНУТЬСЯ К ПРИМЕРУ

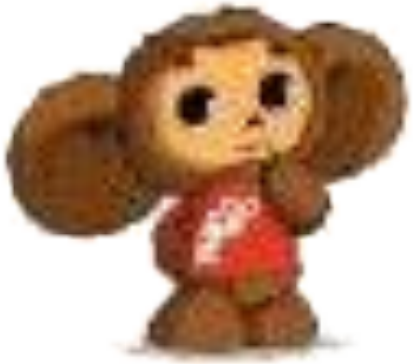

СЛЕДУЮЩИЙ ПРИМЕР

20

30

10

25

15

5 · 9 = ?

5

40

35

0

45

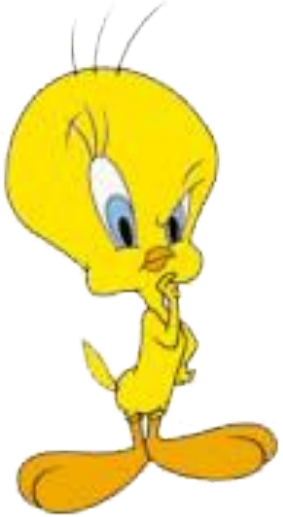

Неверно!

ВЕРНУТЬСЯ К ПРИМЕРУ

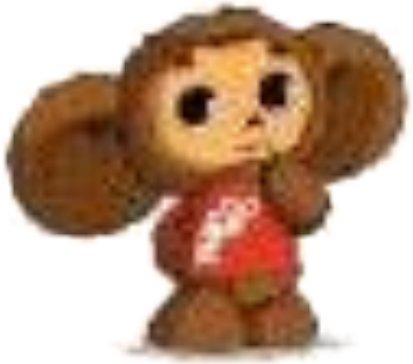

МОЛОДЕЦ!!!!!!!!!...

ПРОВЕРКА

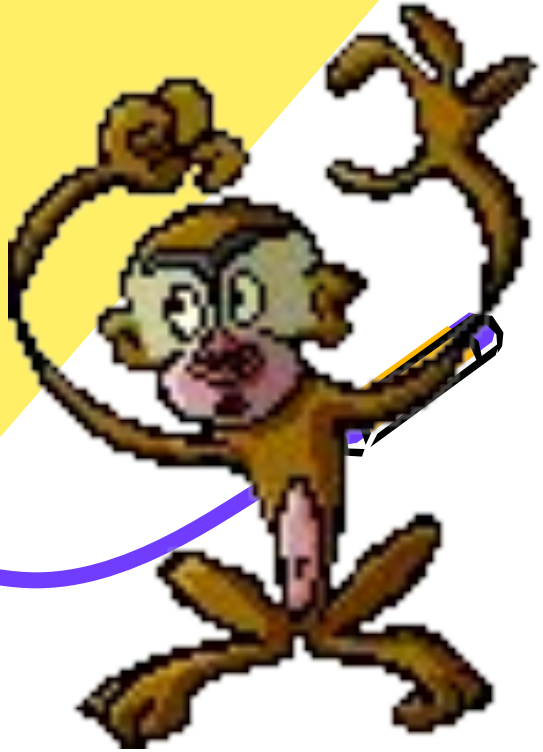

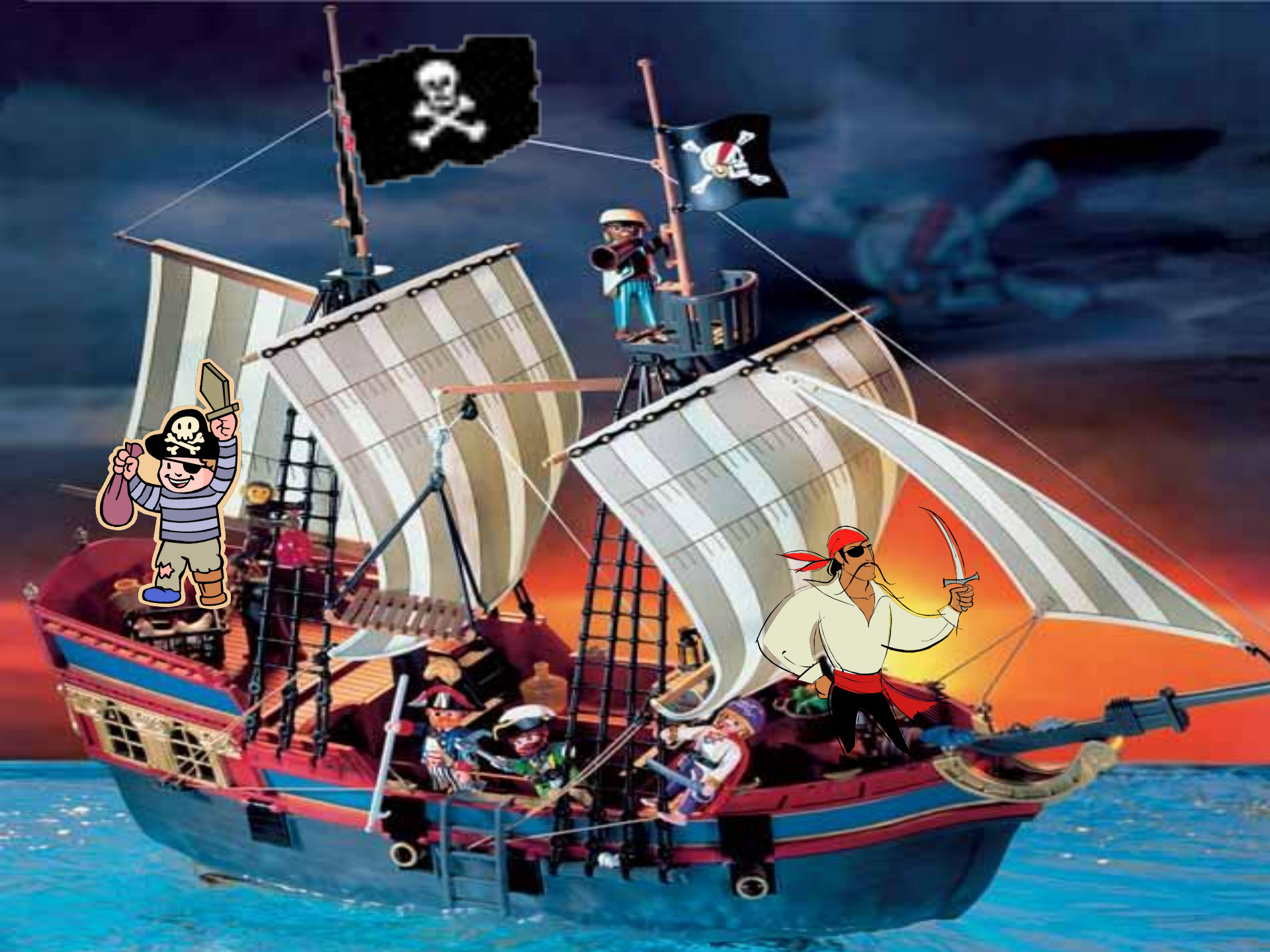

пройдена

Молодцы!

Отдых для глаз

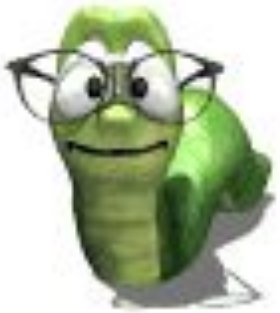

Отдых для глаз

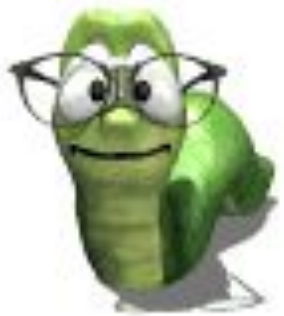

Отдых для глаз

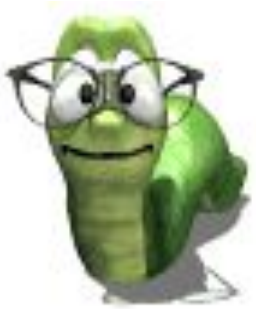

Геометрический материал

Моделирование спасательной шлюпки

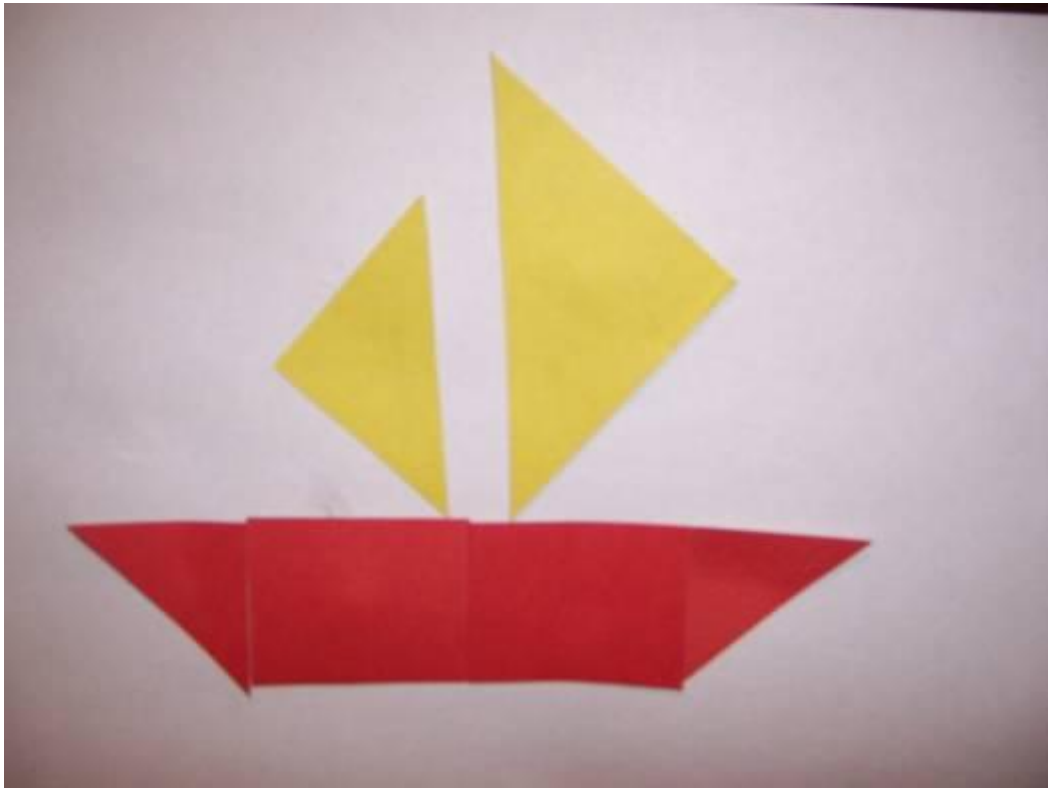

Выполни задания говорящего попугая

Сравни величины

5 дм 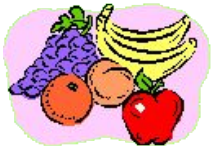 41 см

56 мм 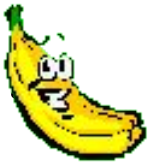 6 см

1 дм 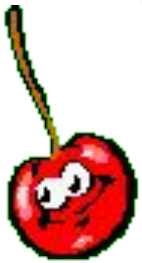 10 см

3 см 2 мм 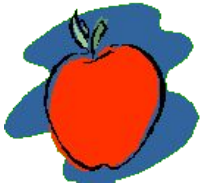 2 см 3 мм

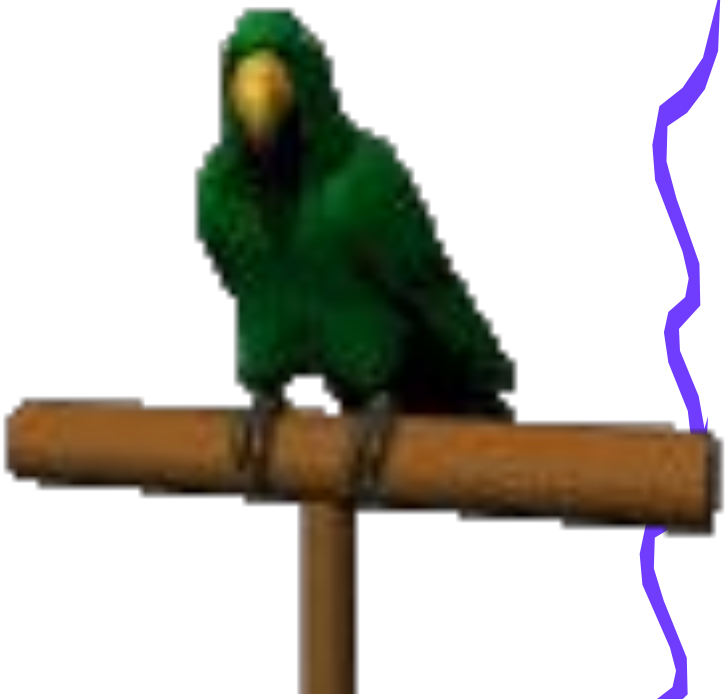