Урок математики
1 класс

Закрепление и повторение.

Учитель: Дациева А.И.

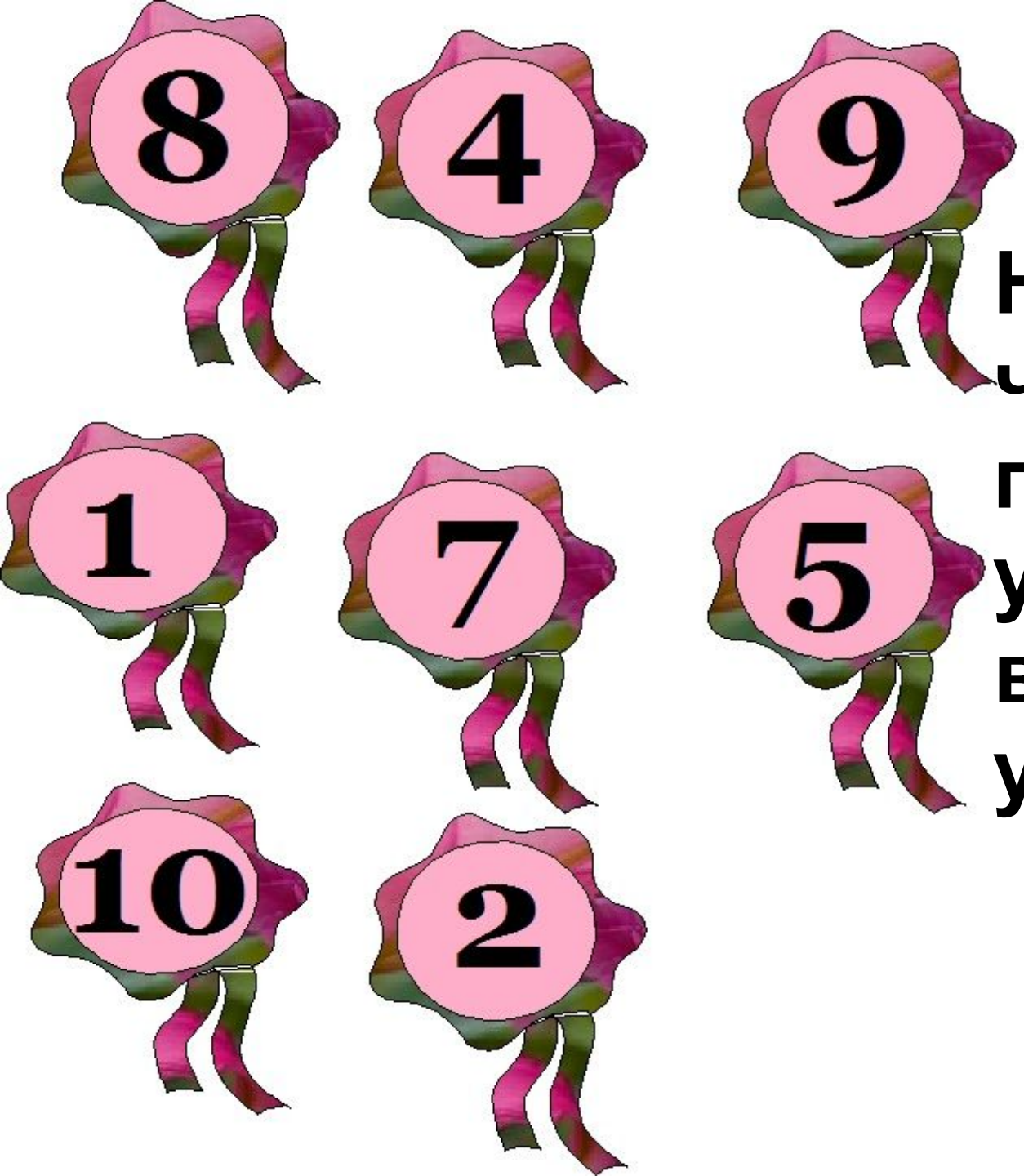

Назвать числа в порядке увеличения; в порядке уменьшения

Состав числа

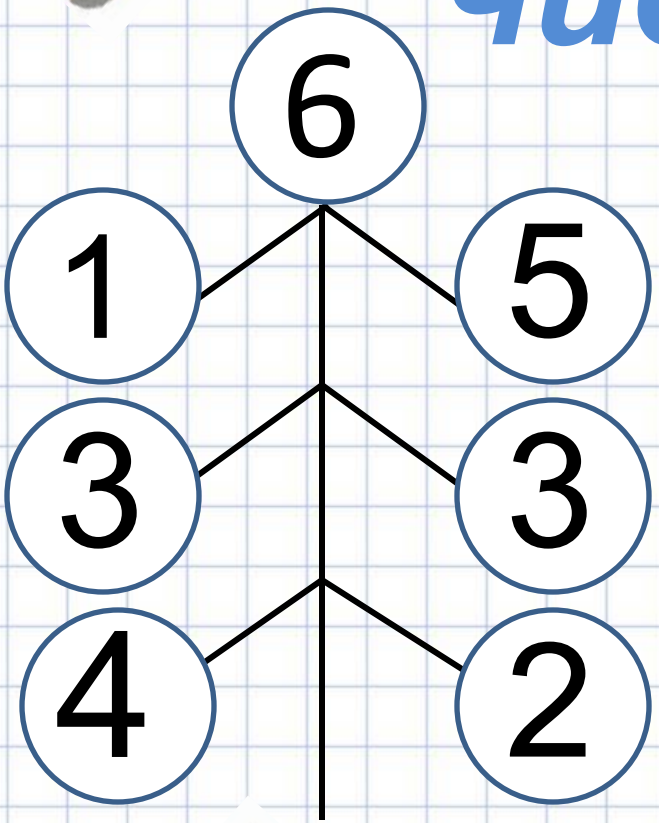

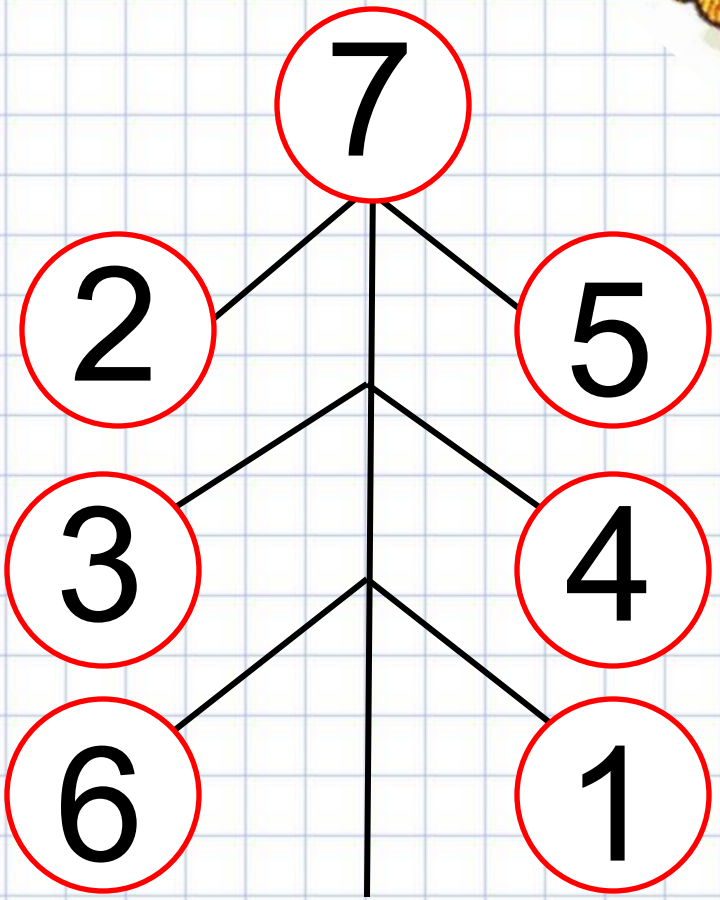

Состав числа

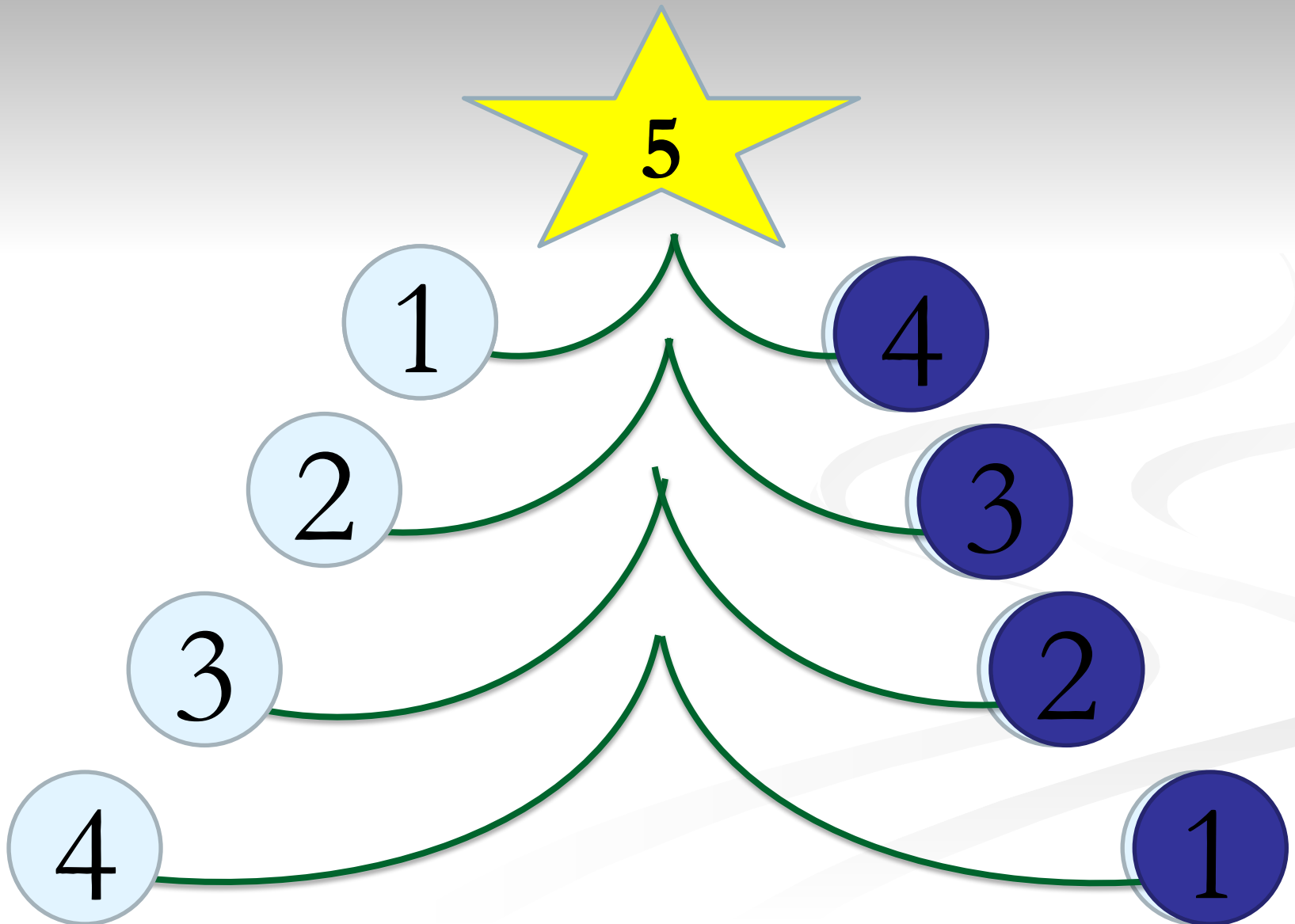

Состав числа

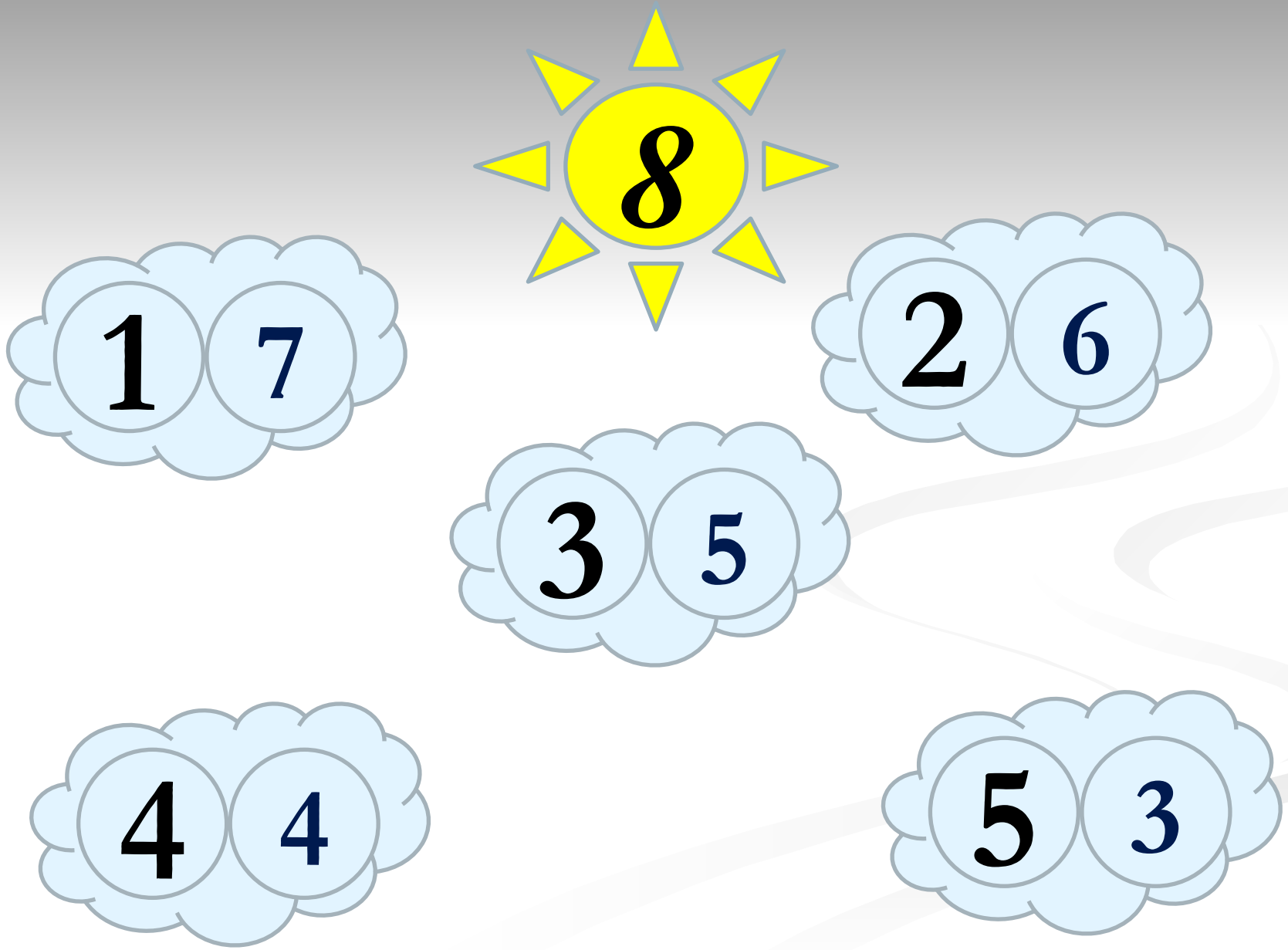

Поиграем в игру «ФУТБОЛ»

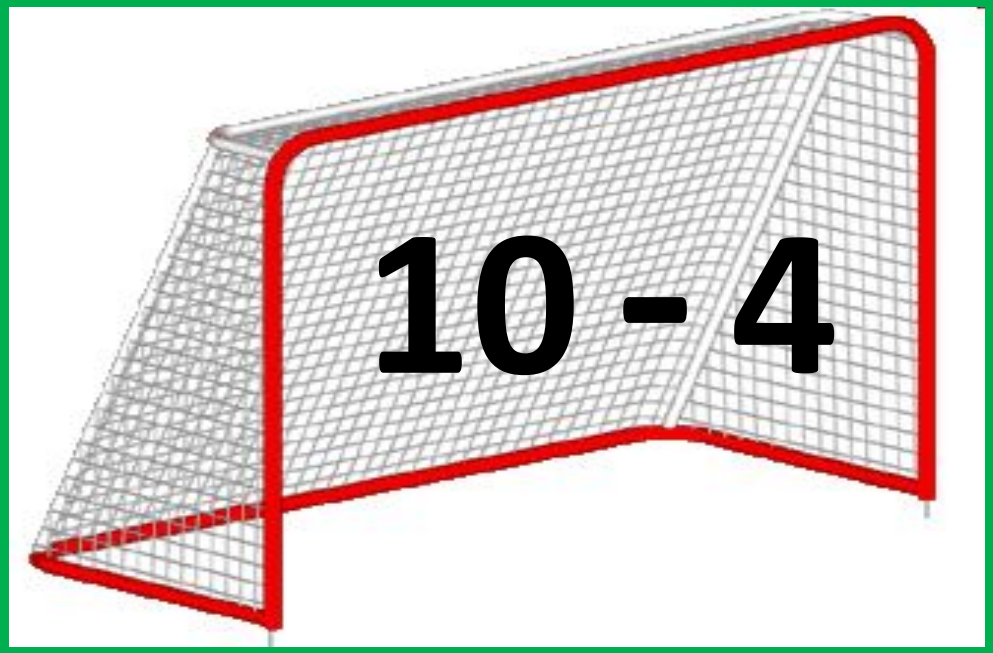

Mamb!

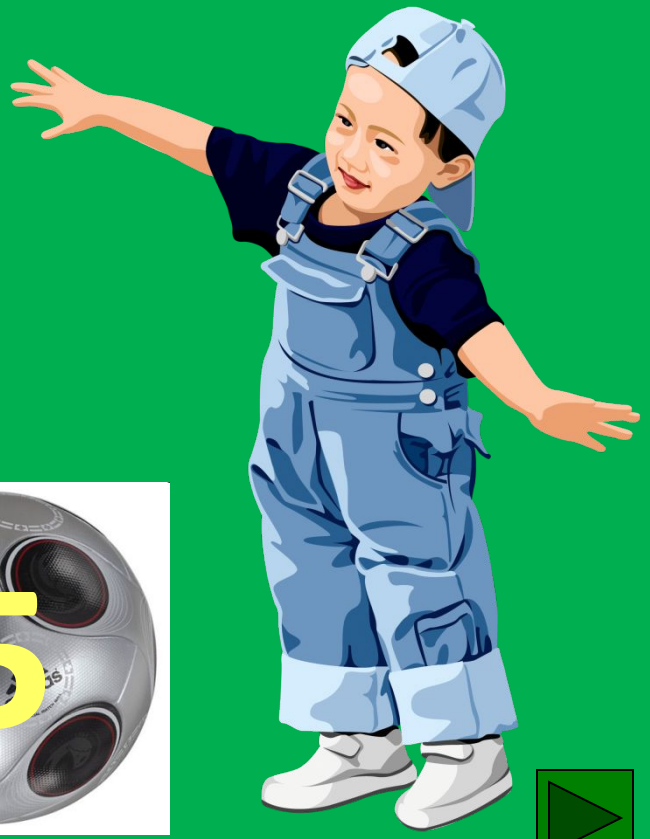

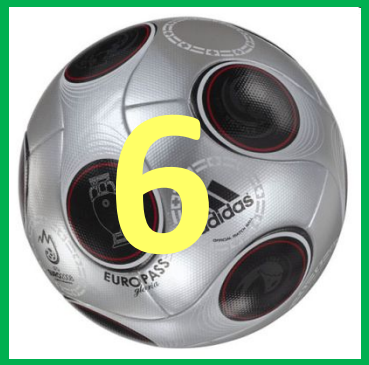

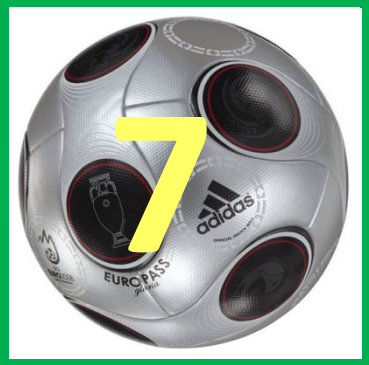

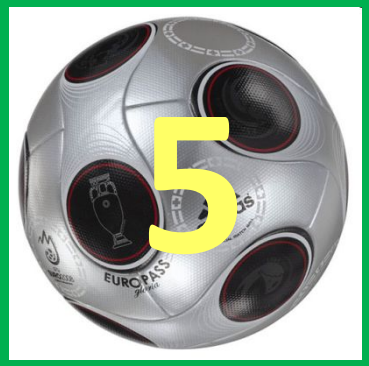

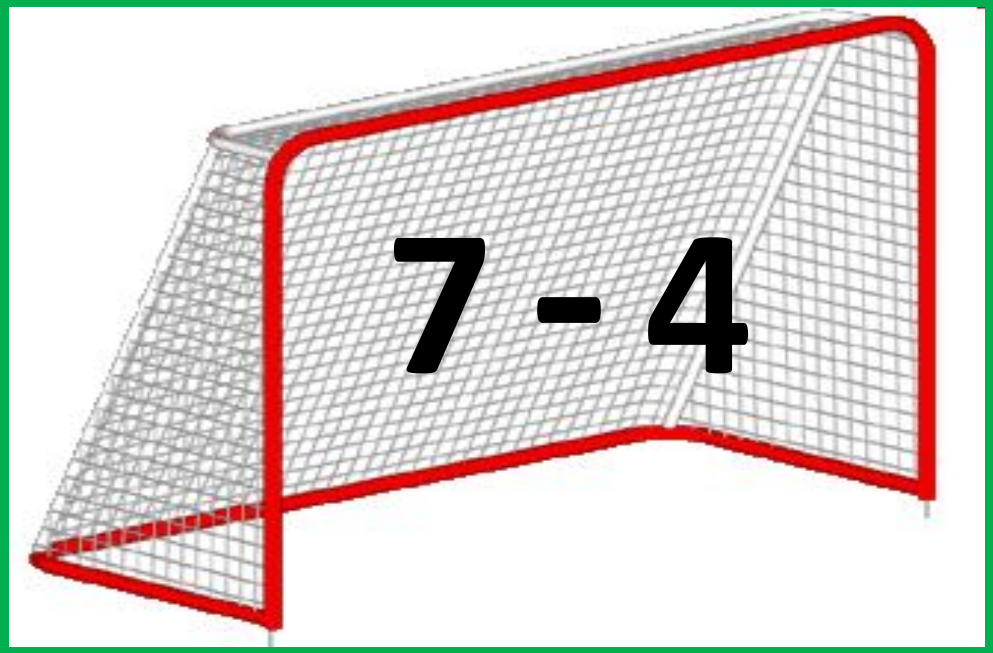

MAMO!

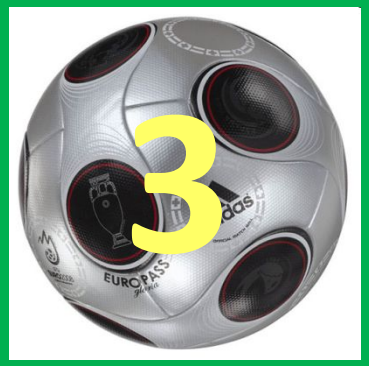

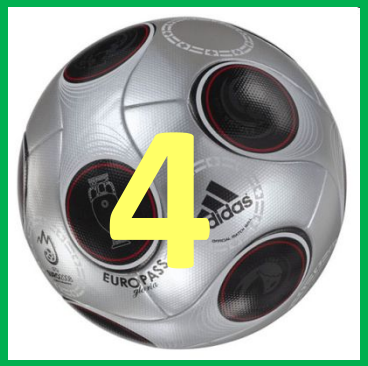

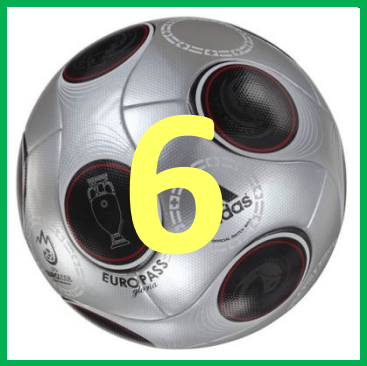

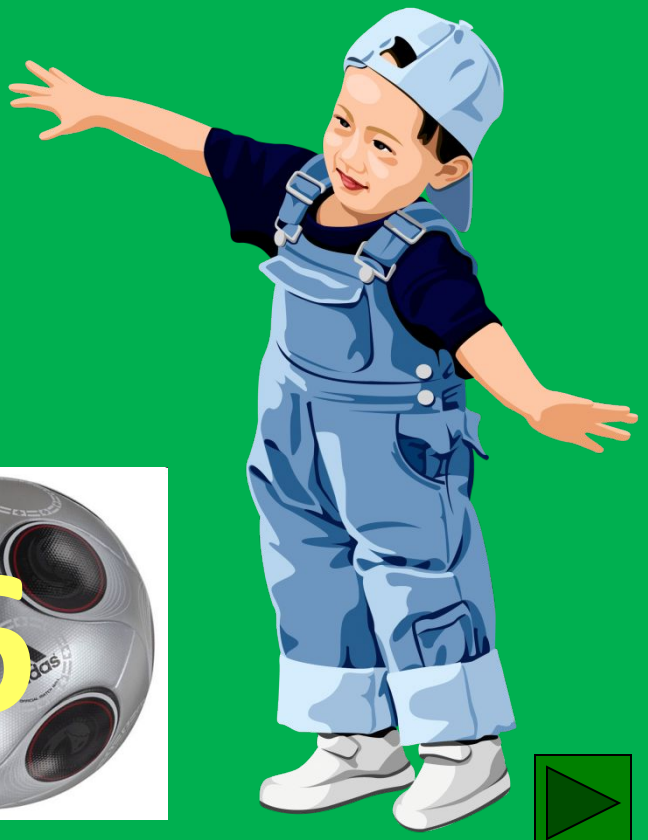

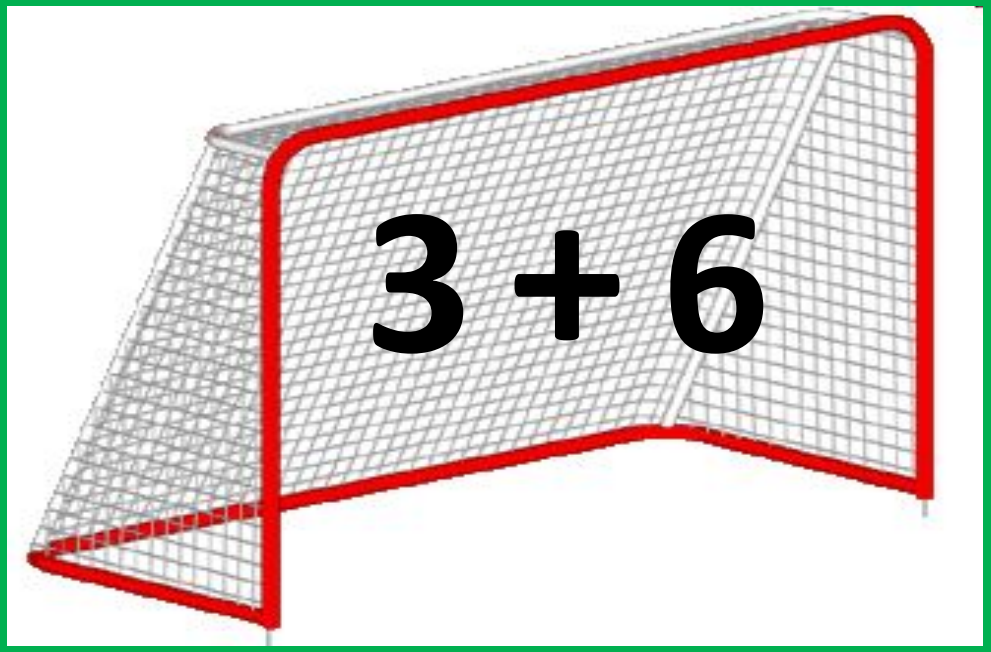

MAMO!

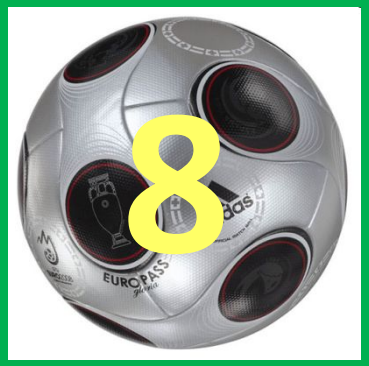

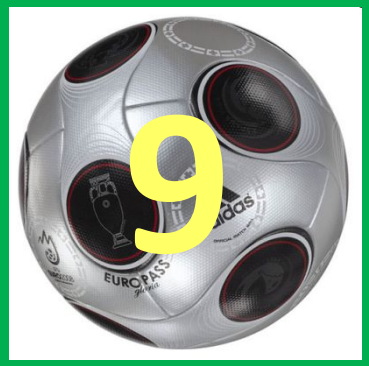

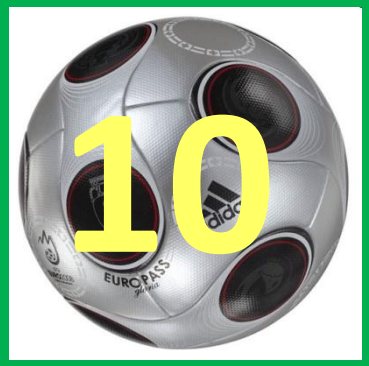

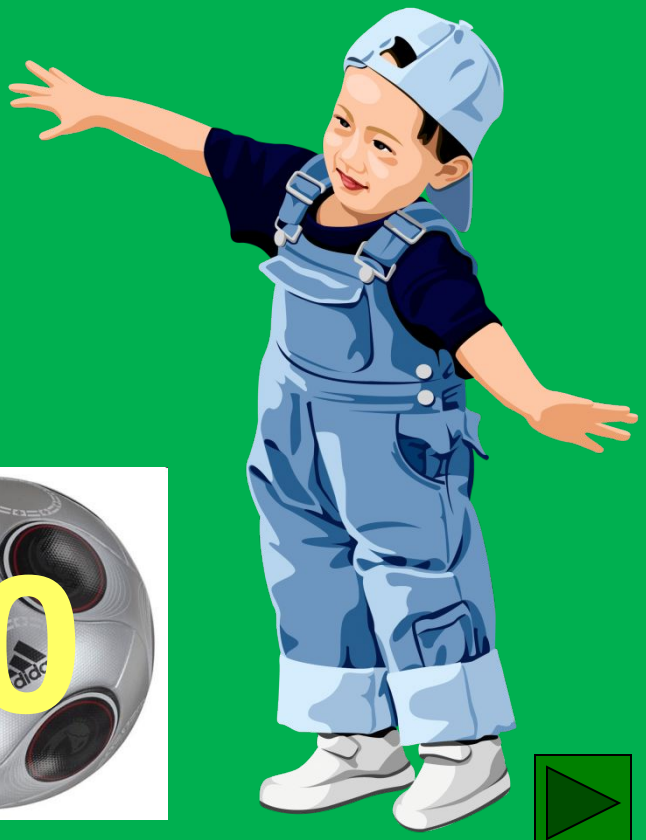

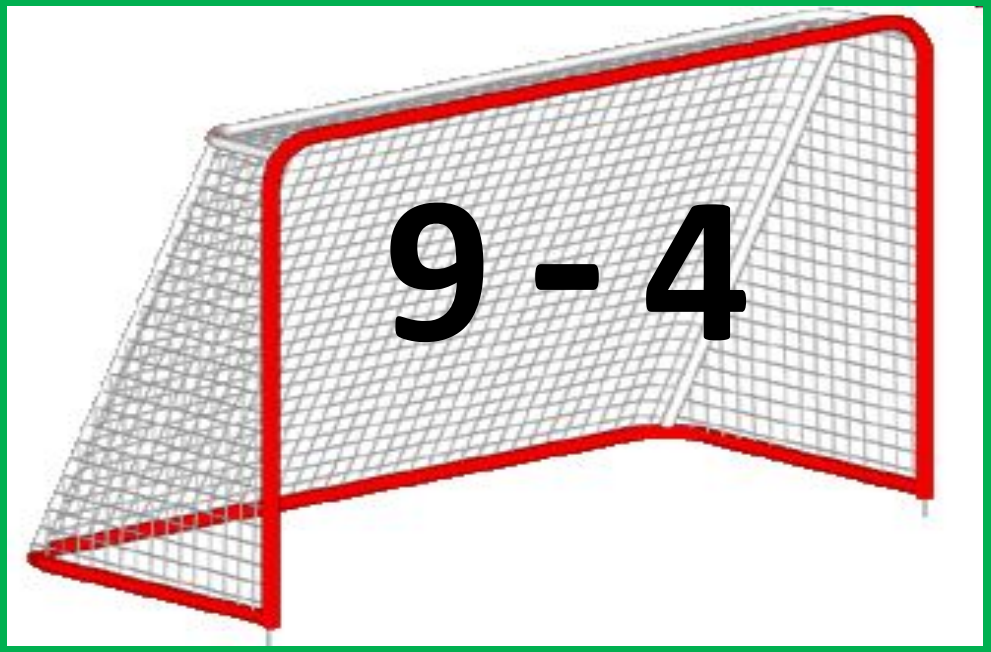

MAMb!

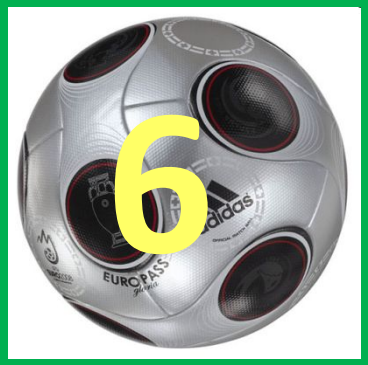

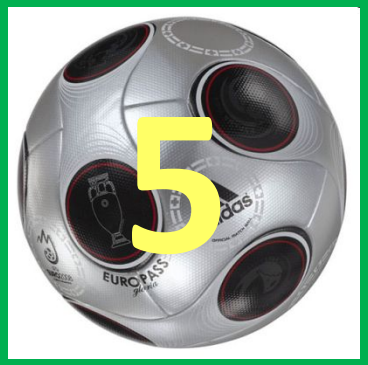

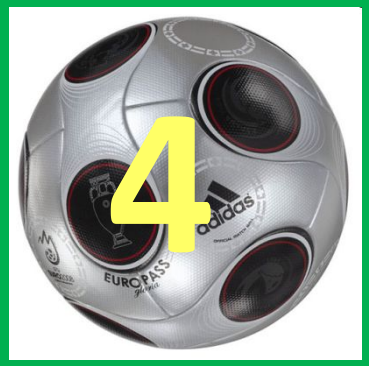

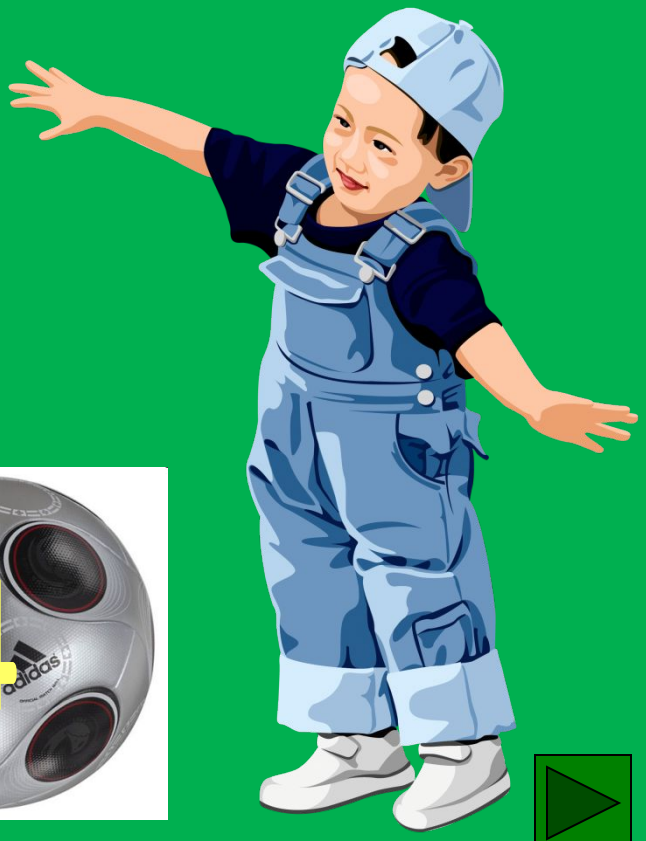

-2 +1 -3 +5 -8 +6

7 5 6 3 8 0 6

+3 -4 +7 -3 -2 +4

2 5 1 8 5 3 7

Из каких геометрических фигур состоят котенок и поросенок?

1

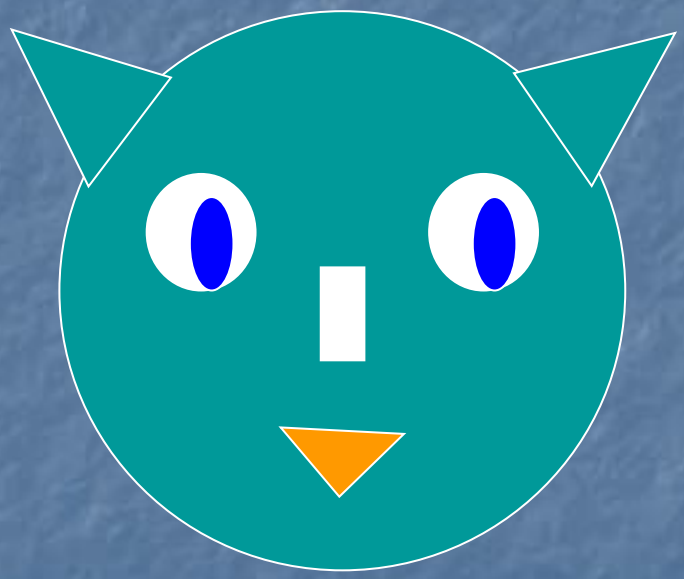

2

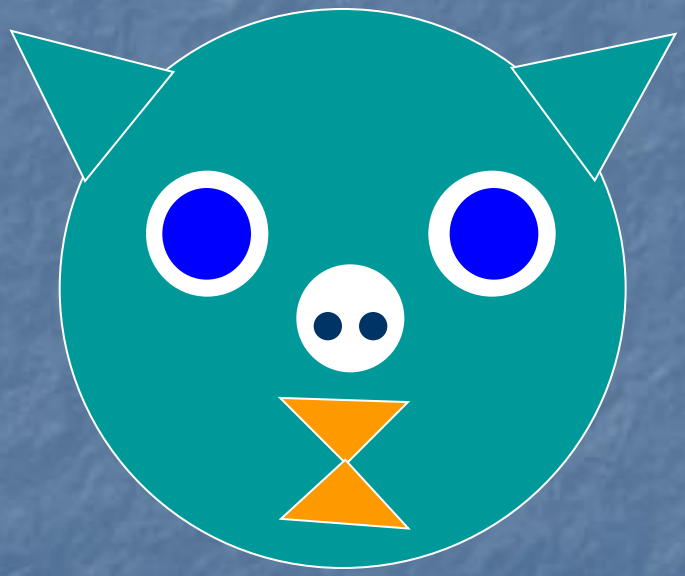

Сосчитайте, сколько здесь треугольников?

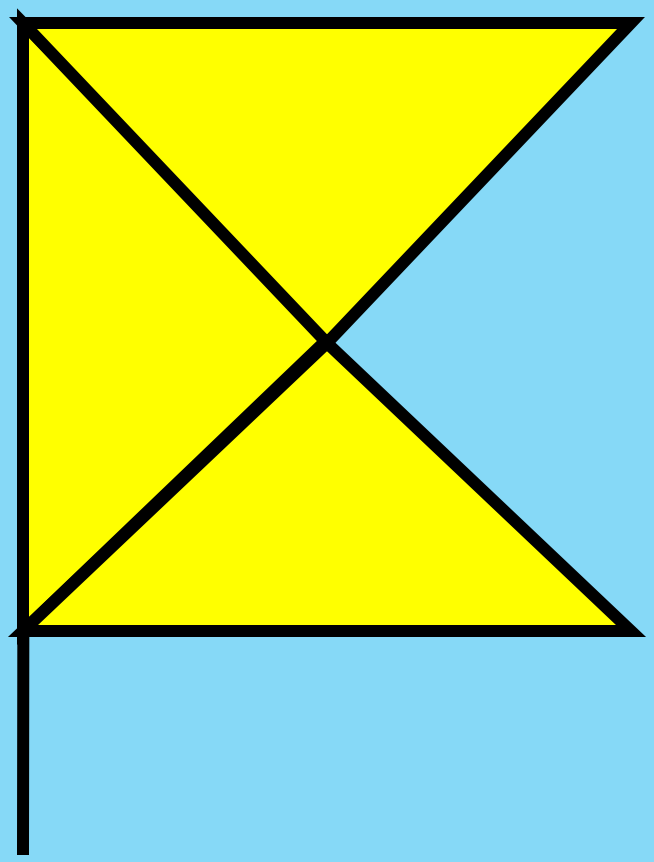

Считаем вместе

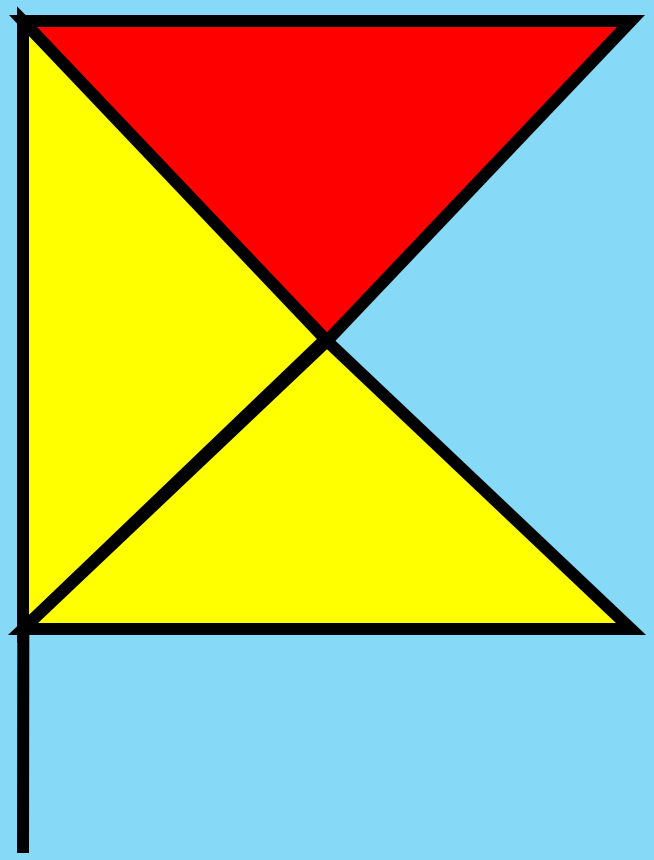

Считаем вместе

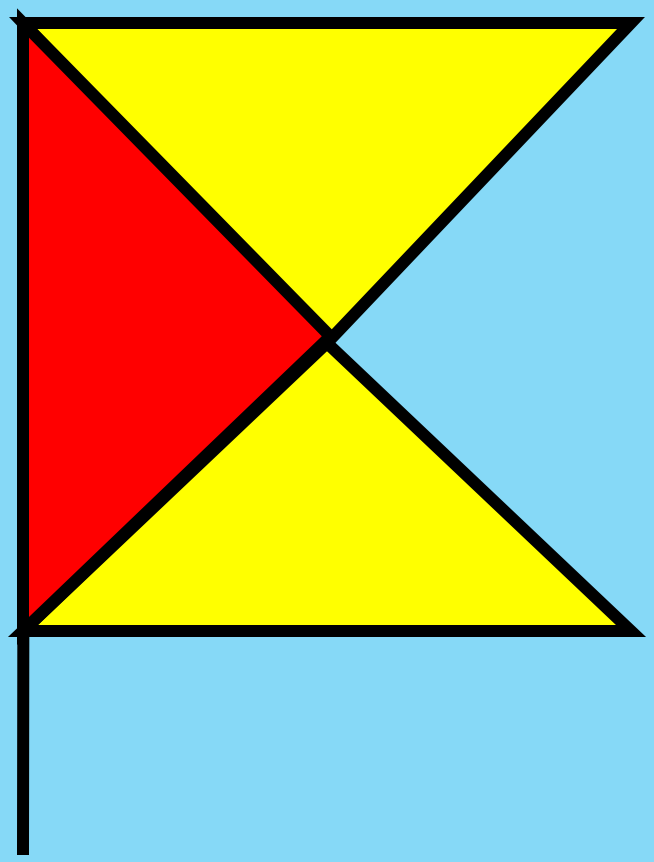

Считаем вместе

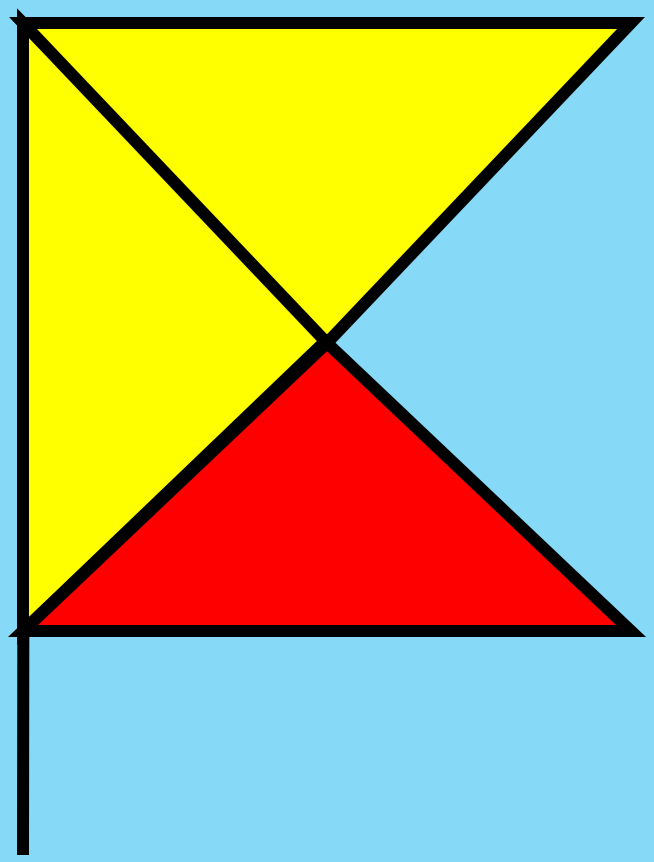

Считаем вместе

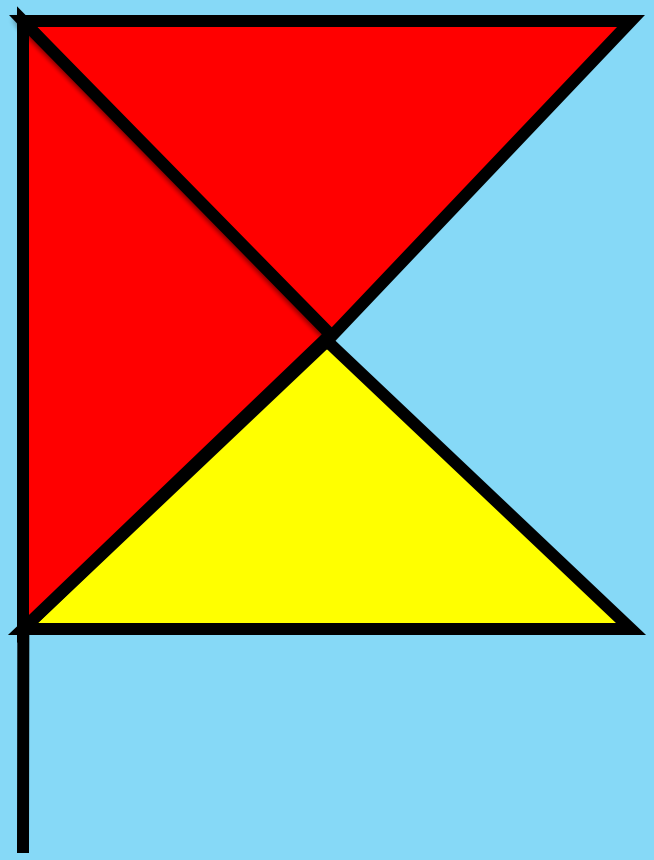

Считаем вместе

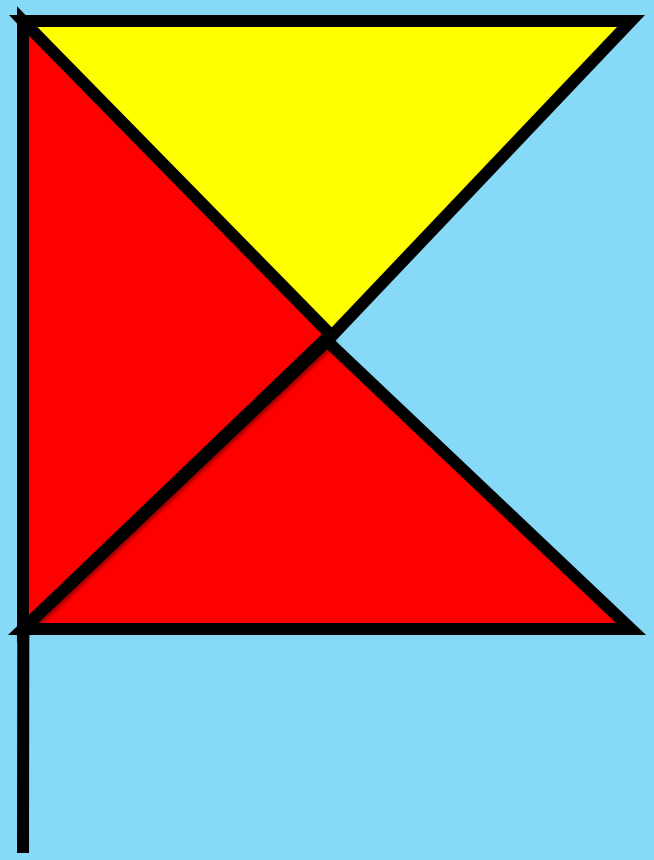

Правильно!

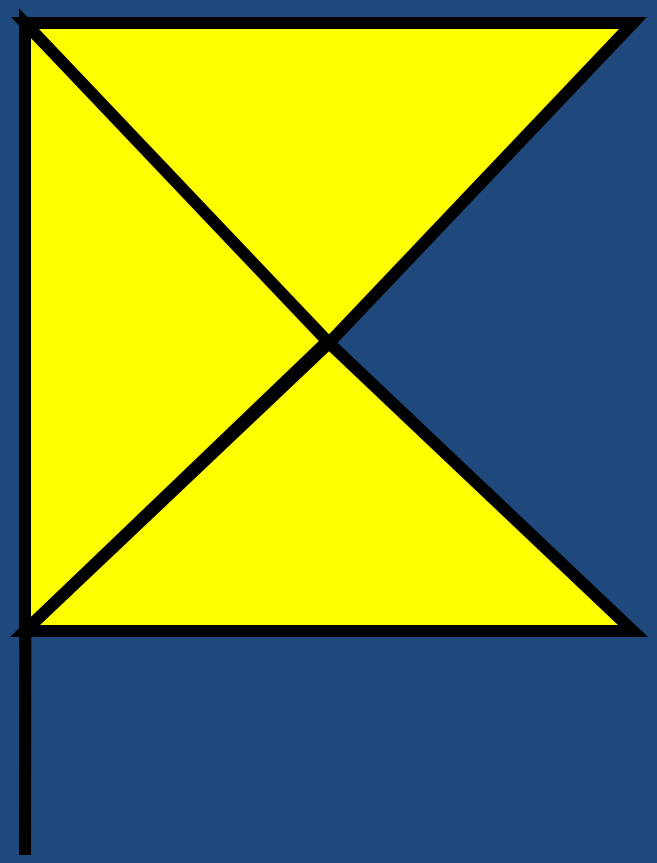

Всего 5 треугольников

Записать число

- 1 дес. 5 ед.
- 7 ед.
- 2 дес. 3 ед.
- 1 дес.
- 5 дес. 5 ед.

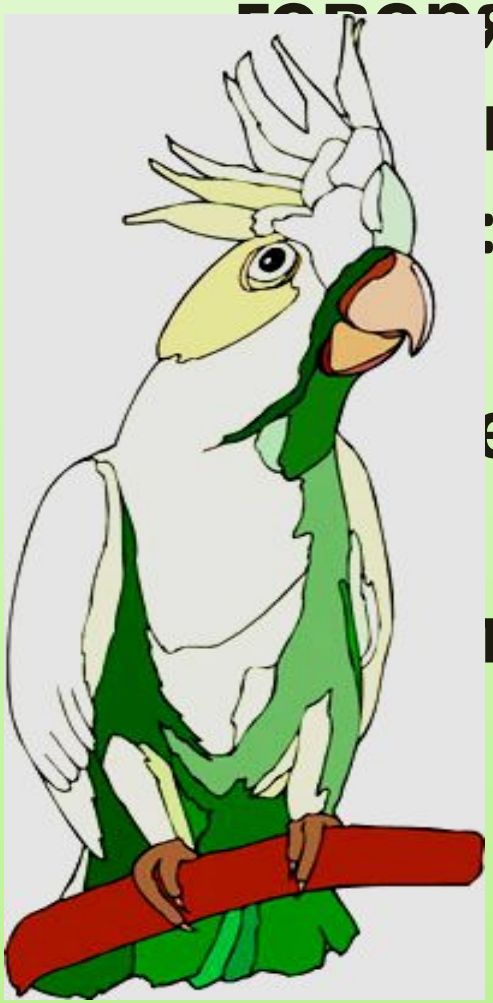

Десять попугае на дереве сидят,
Десять попугаев о разном говорят.

ь попугаев спросили у

:

- Сколько на

ется,

К ль вос

г?

2

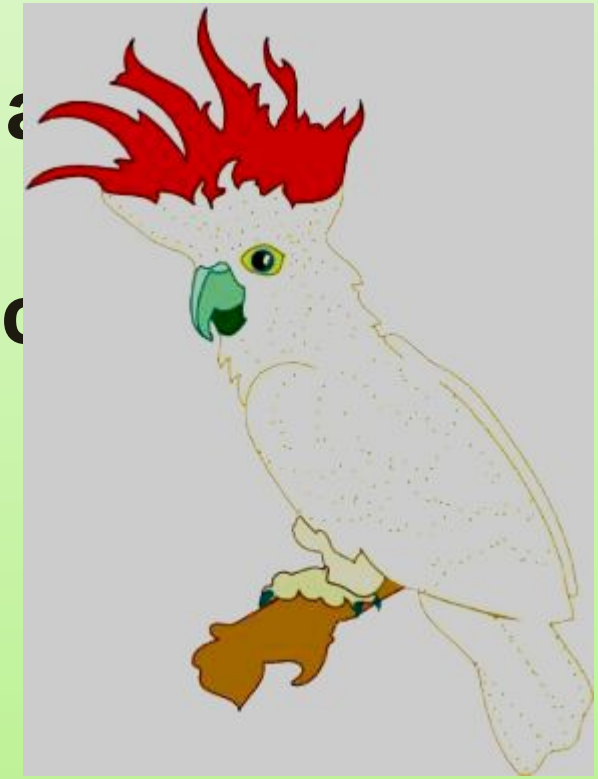

Внуку Шуре добрый дед
Дал вчера семь штук
конфет.
Съел одну конфету внук.
Сколько же осталось шту

6

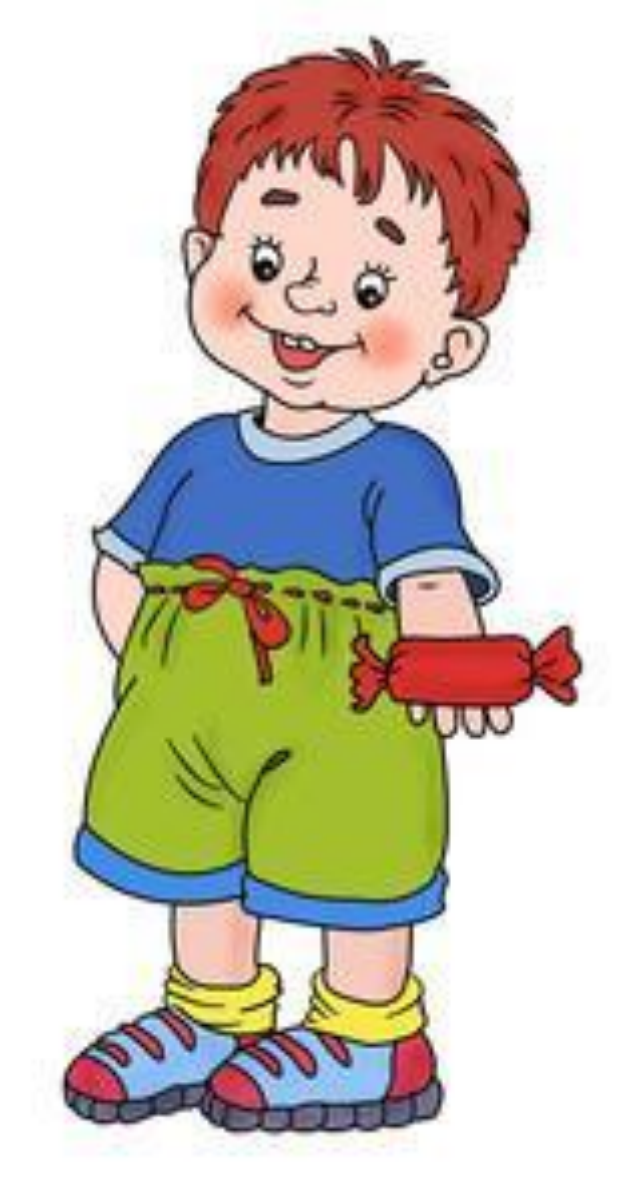

На листке сидит лягушка,
Похваляется подружке:
«Съела пять я комаров,
Ну, и столько же жуков»
Как ей бедной подсчитать,
Сколько будет пять да пять?

10

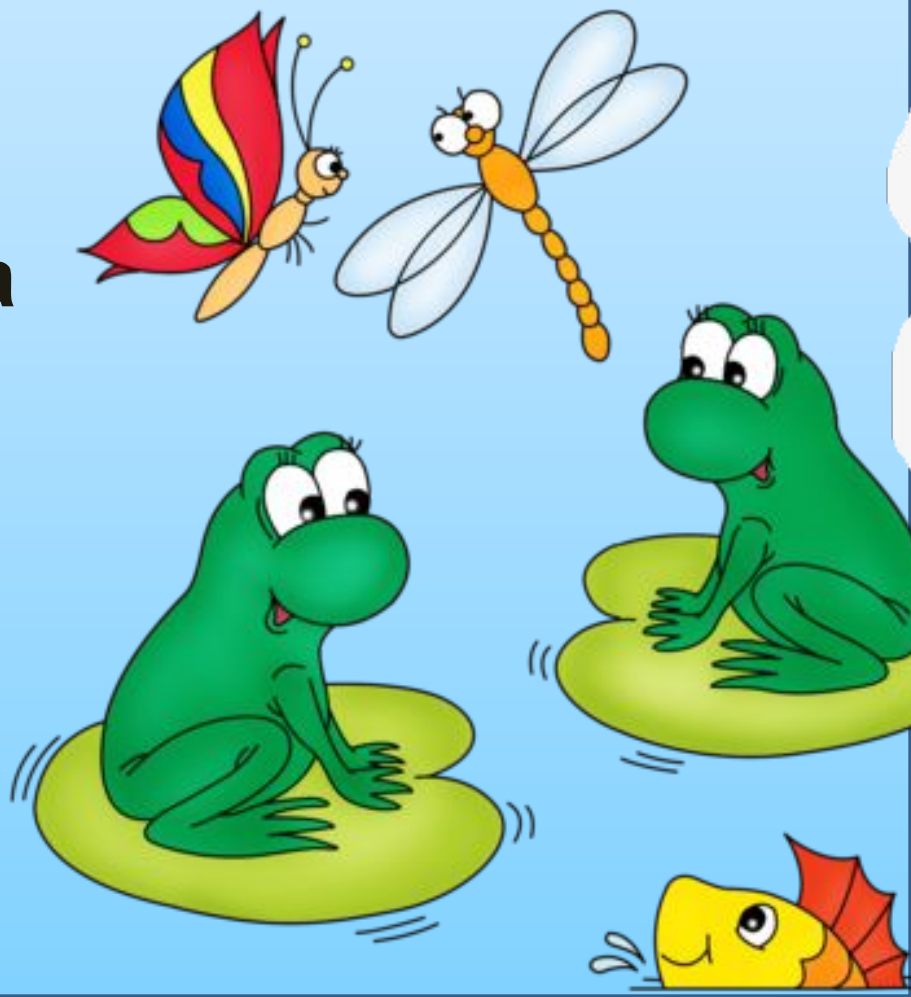

28 мая.

Задача.

.

Задача

условие

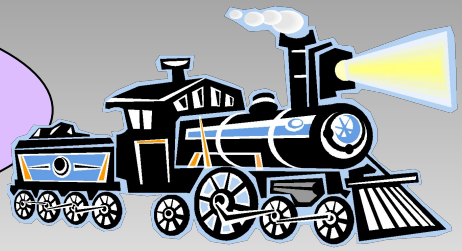

вопрос

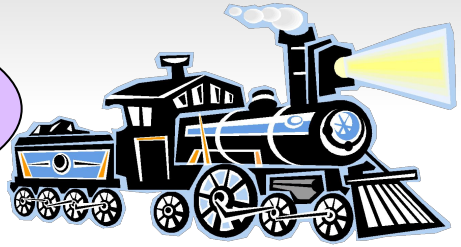

решение

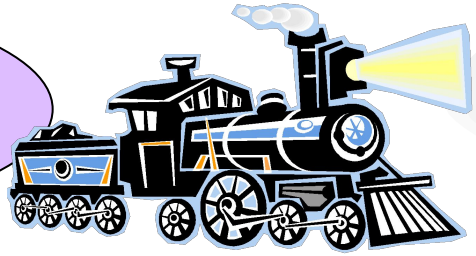

ответ

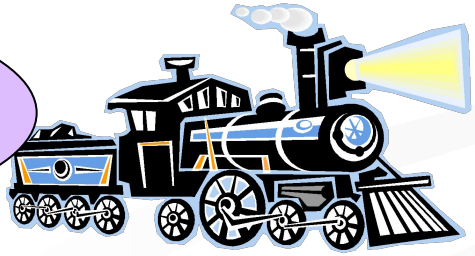

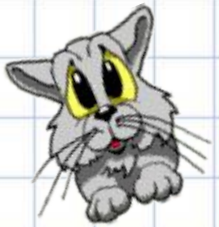

- В коробке было 20 конфет. 4 конфеты съели за завтраком. Сколько конфет осталось в коробке?
- У Миши 17 марок, ему подарили еще 3 марки. Сколько марок стало у Миши?
- Маша купила 8 пирожных, а Ира 7 пирожных. На сколько больше пирожных купила Маша, чем Ира?

Реши примеры

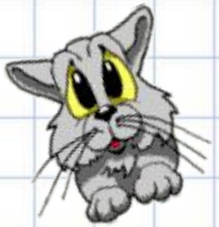

3 + 2=	4 + 3=	5 + 3 =
6 + 2=	6 + 1=	7 + 2 =
10 – 3=	7 – 3=	6 – 3 =
7 – 2=	9 – 3=	4 + 2 =
8 – 3=	8 – 2=	7 + 3 =
6 + 2=	5 + 2=	8 – 2 =

Реши примеры

3 + 2=5	4 + 3=7	5 + 3 =8
6 + 2=8	6 + 1=7	7 + 2 =9
10 – 3=7	7 – 3=4	6 – 3 =3
7 – 2=5	9 – 3=6	4 + 2 =6
8 – 3=5	8 – 2=6	7 + 3 =10
6 + 2=8	5 + 2=7	8 – 2 =6

http://aida.ucoz.ru