Думать – коллективно!

Решать – оперативно!

Отвечать – доказательно!

Бороться – старательно!

И открытия нас ждут обязательно!

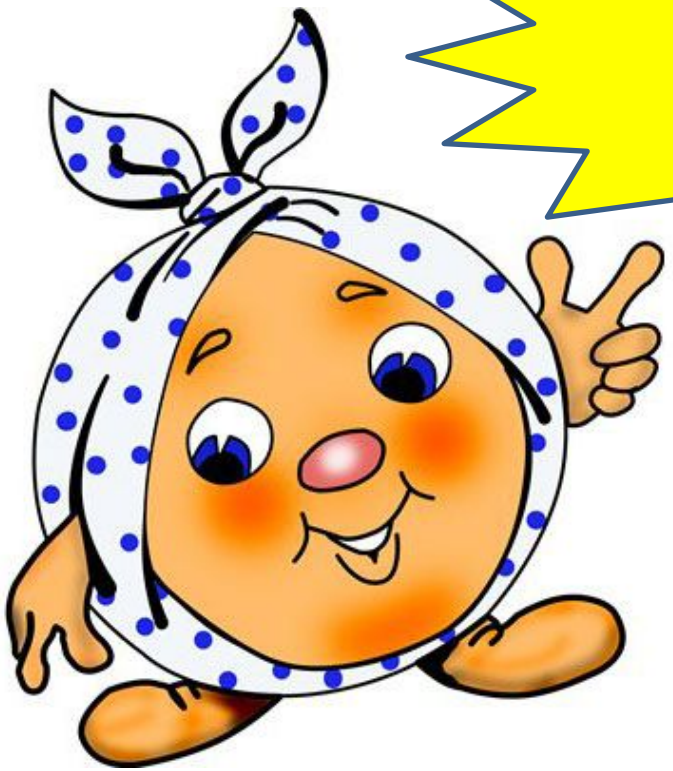

48 + 33

60 – 27

38 + 39

85 – 43

$21 \cdot 5$

$16 \cdot 4$

$84 : 14$

$70 : 14$

$96 : 6$

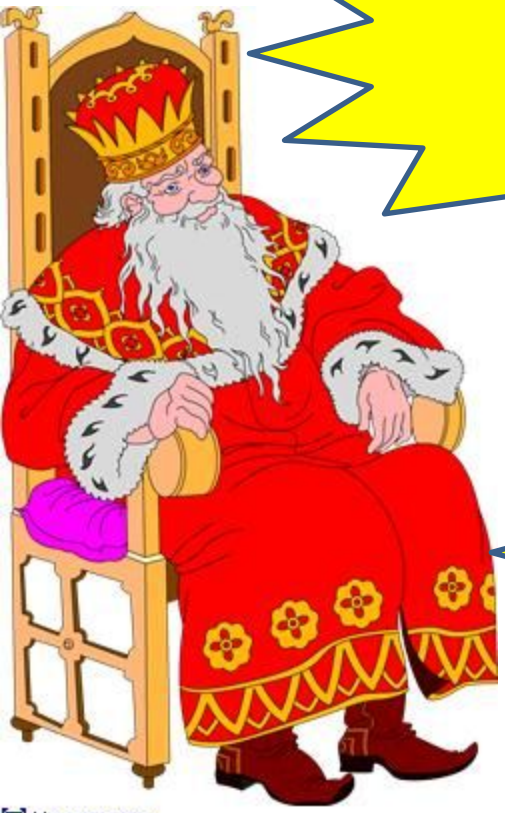

Увеличить

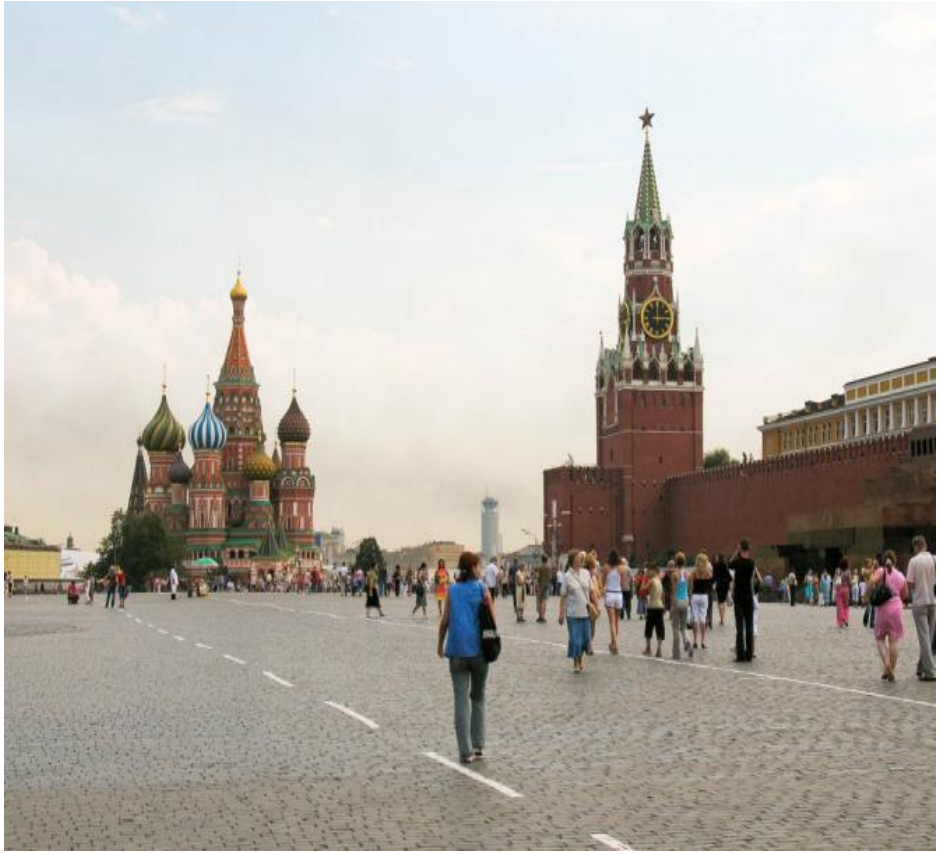

$$S = a\ b$$

Формула площади прямоугольника.

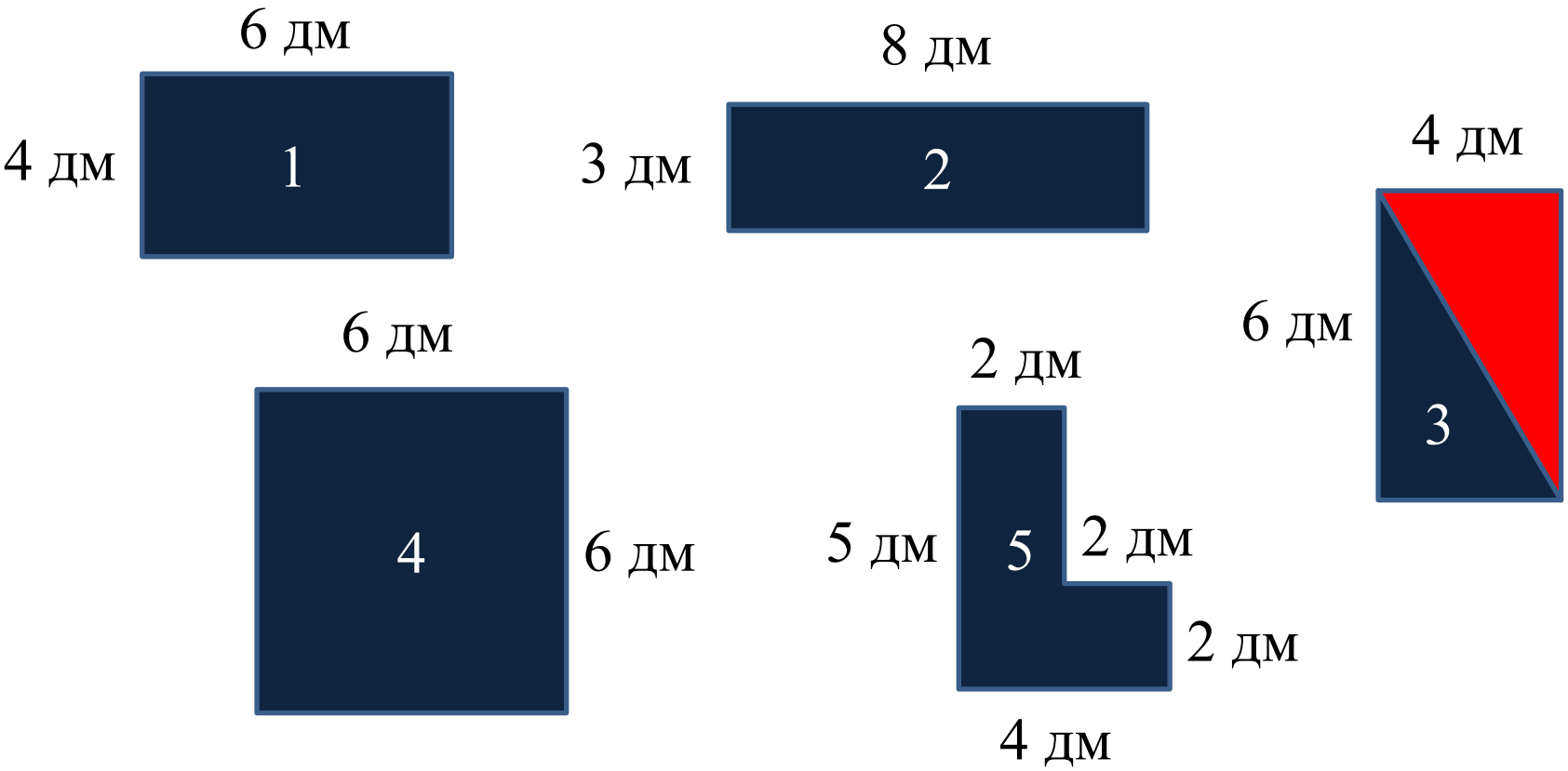

На фигуры посмотри
Ты, дружок, внимательно.
Что сумеешь - вычисли.
Если сможешь - поспеши,
Равные средь них найди.

Зарядка для глаз

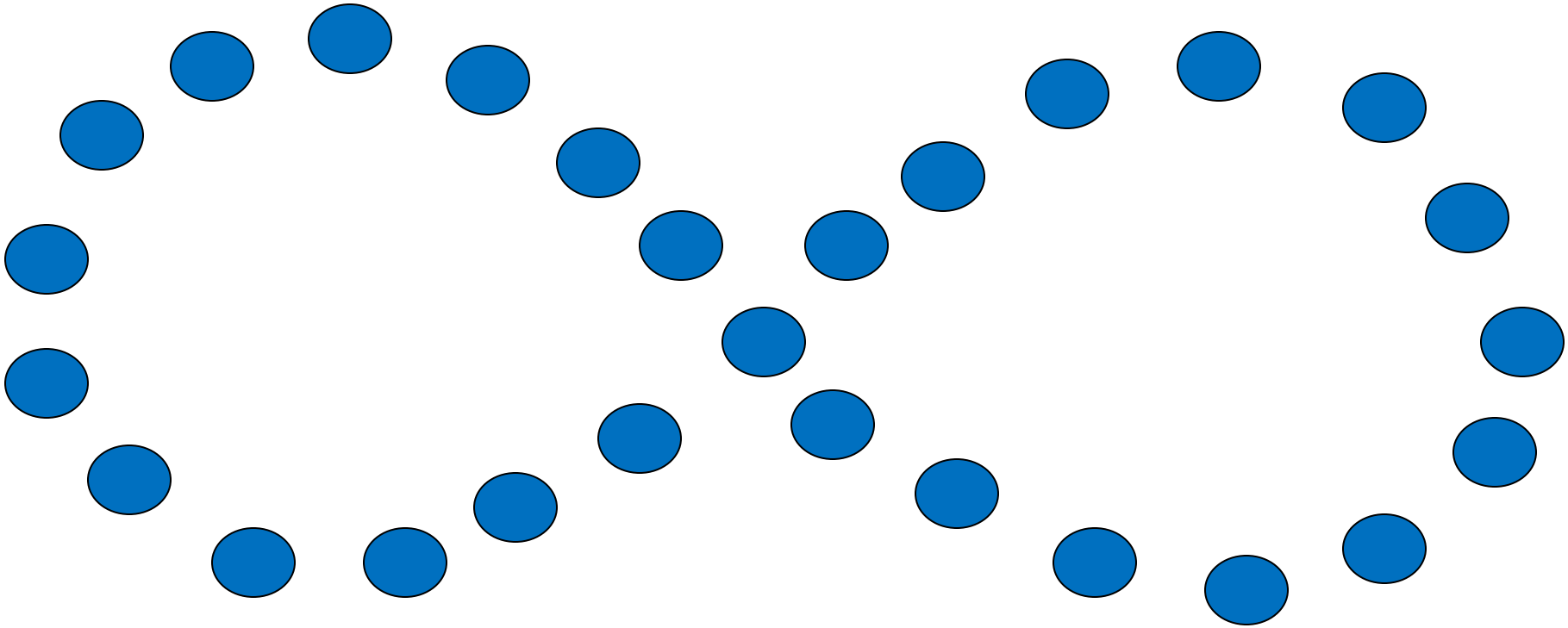

Практическая работа.

1.

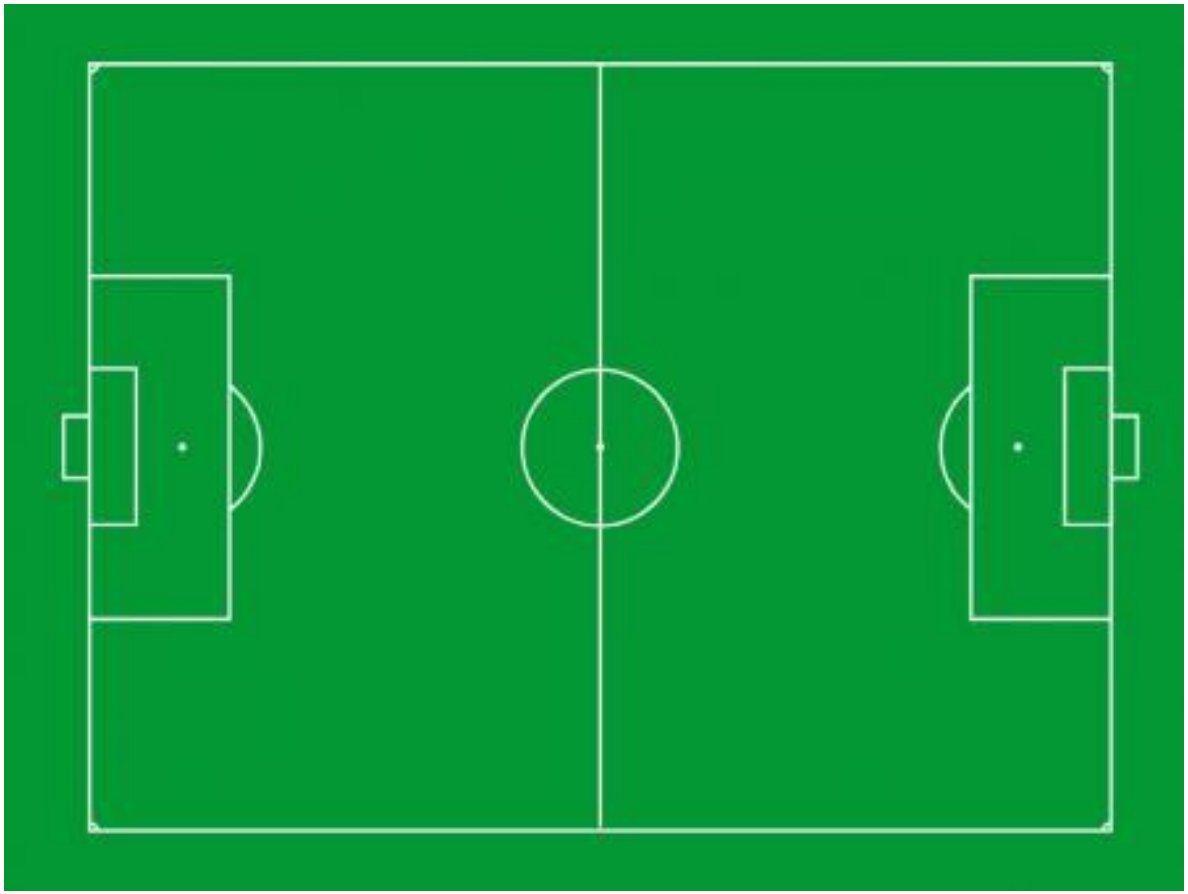

Вычислите площадь футбольного поля.

90 м

45 м

2.

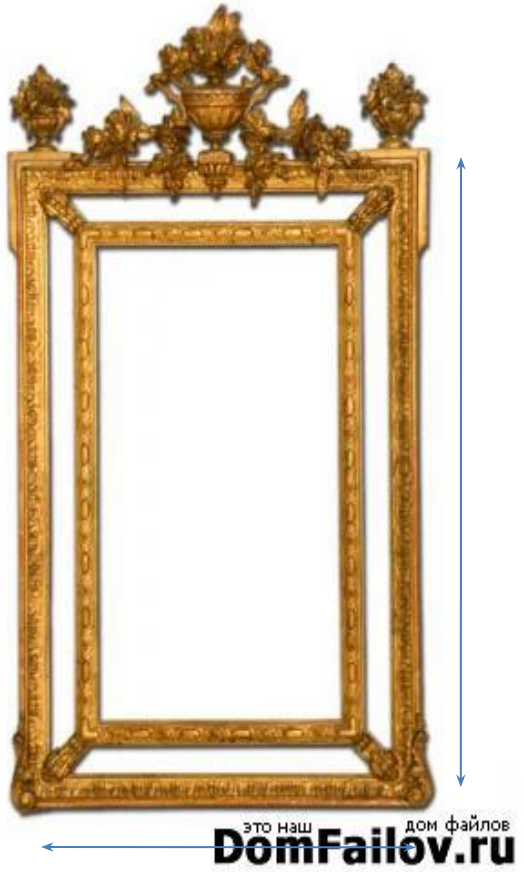

Перед вами волшебное зеркало из Королевства Кривых зеркал. По указанным параметрам найдите его площадь.

3.

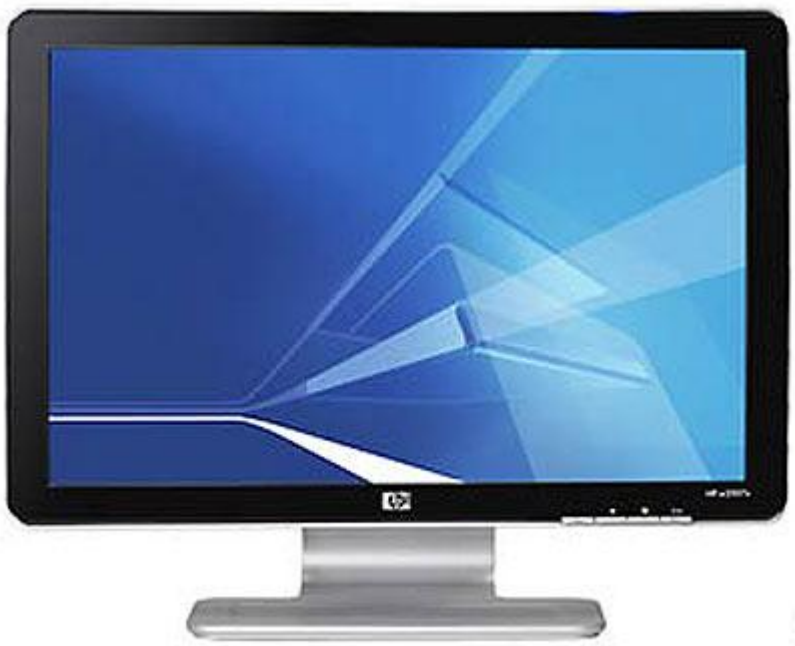

Найдите площадь монитора компьютера.

60 см

40 см

4. **S -?**

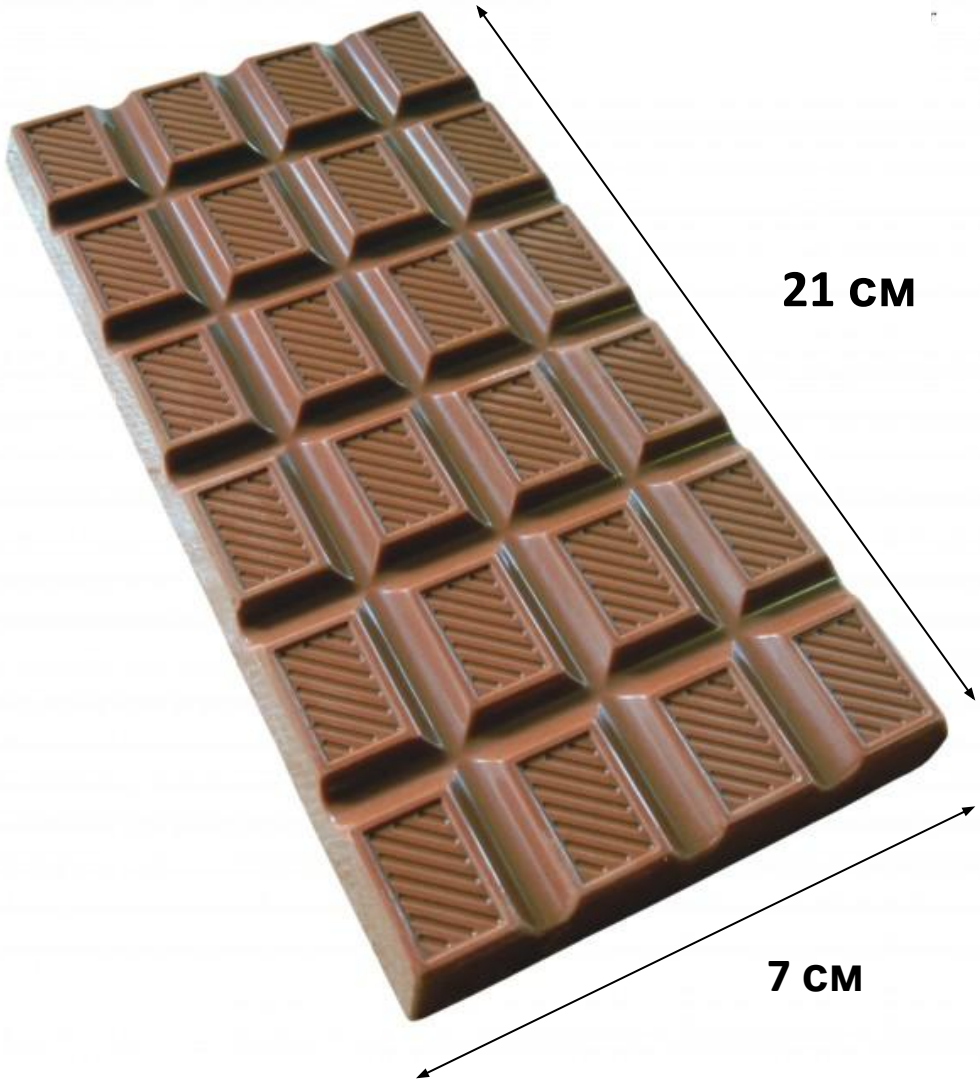

5.

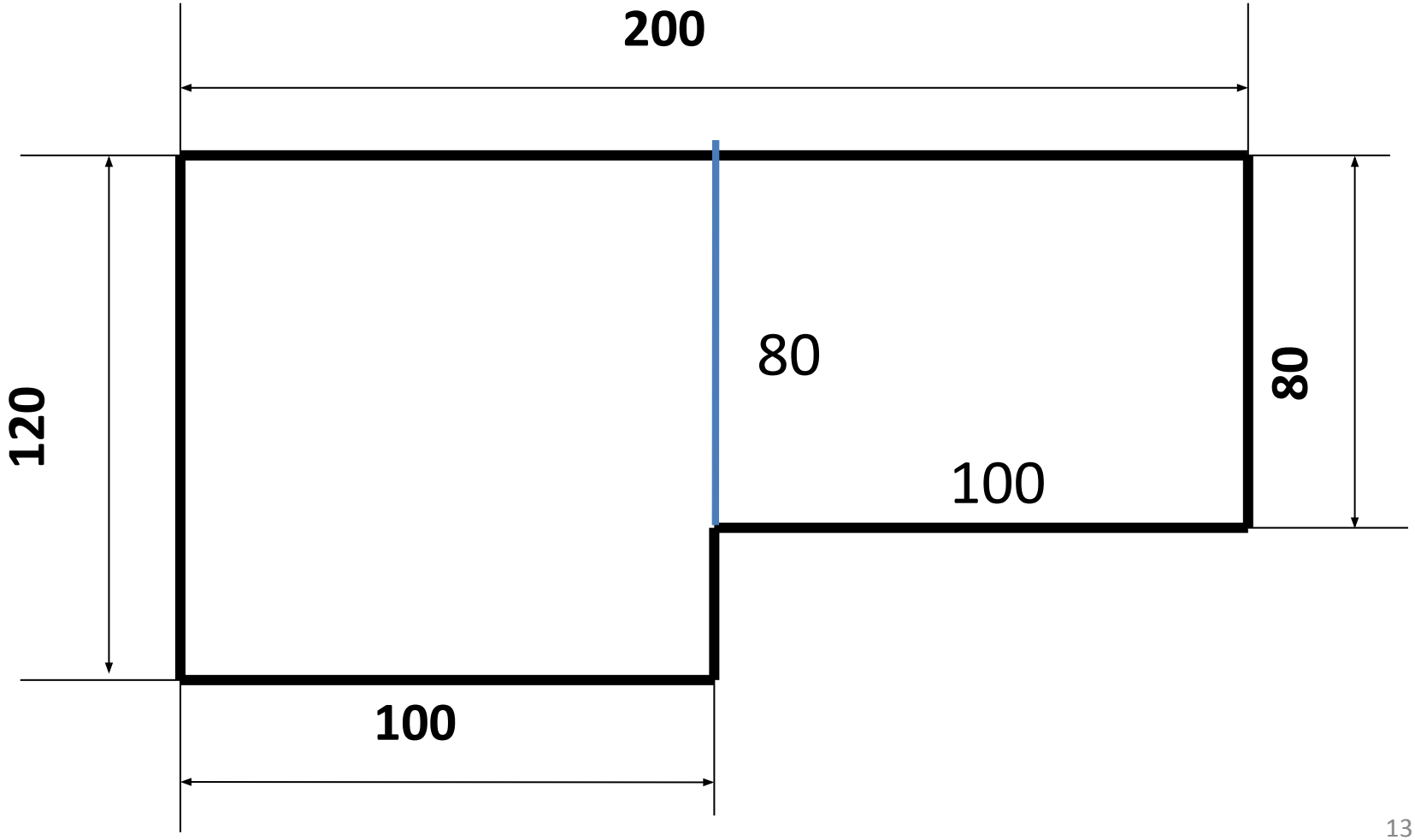

Найдите площадь участка, план которого изображен на рисунке (размеры указаны в метрах).

Решение практической работы

- 1. 4050 м²
- 2. 1250 см²
- 3. 2400 см²
- 4. 147 см²
- 5. 20000 м²

№717 стр.110

«Уважаемая Руслана Николаевна!

Просим Вас произвести расчет, для определения количества банок краски, необходимых для покраски пола в гостиной»

Дед Мороз.

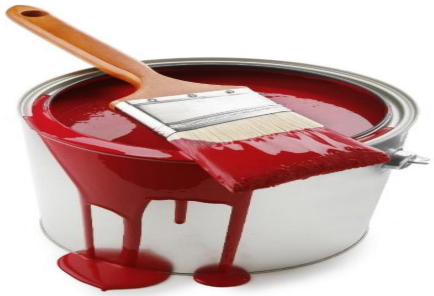

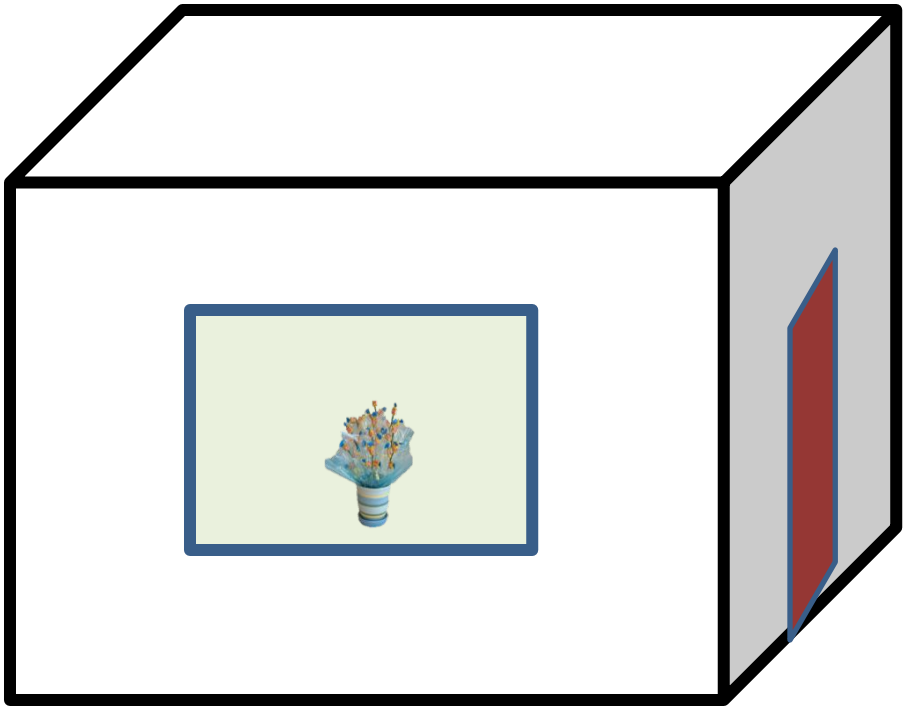

1.

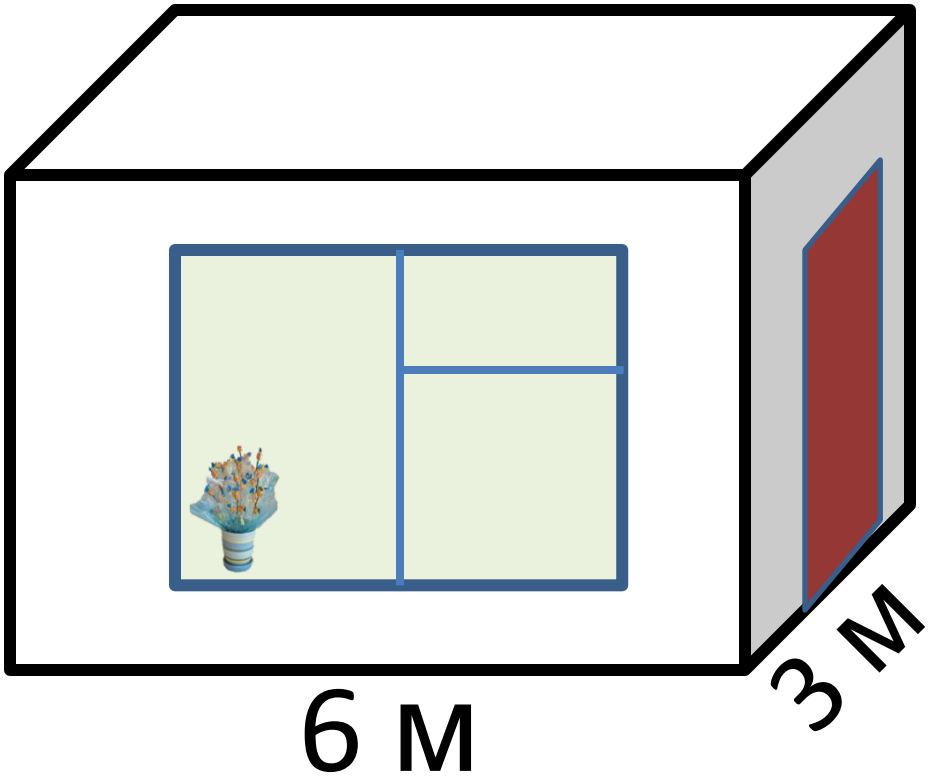

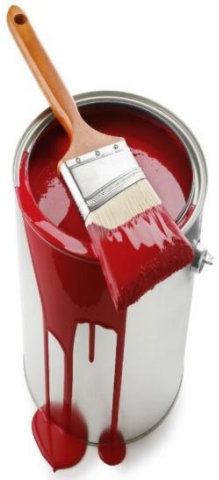

Нужно покрасить пол !

Расход краски-100 грамм на 1 квадратный метр

В банке-1 кг

Сколько бано ı потребуется?

Подготовка к ЕГЭ

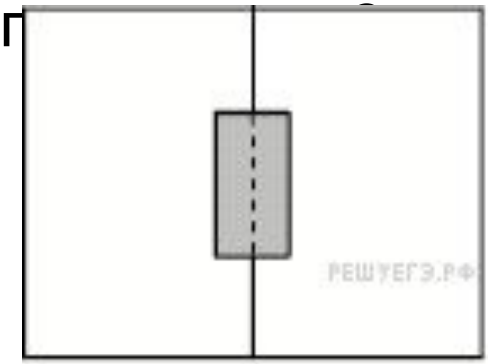

- Два садовода, имеющие прямоугольные участки размерами 25 м на 30 м с общей границей, договорились и сделали общий прямоугольный пруд размером 10 м на 15 м (см. чертёж), причём граница участков проходит точно через центр. Какова площадь (в квадратных метрах) оставшейся части участка каждог

Итог урока

- С какими геометрическими фигурами мы работали на уроке?
- Что нужно знать, чтобы найти площади прямоугольника, квадрата?
- Пригодятся ли вам в жизни полученные знания? Где?
- Что на уроке было самым сложным, простым?
- Как вы считаете, что было самым важным сегодня на уроке?
- Научились ли вы сегодня чему-то новому, чего раньше не умели делать?

Домашнее задание

№ 740; 742; 745,

творческое задание.

Спасибо за урок.

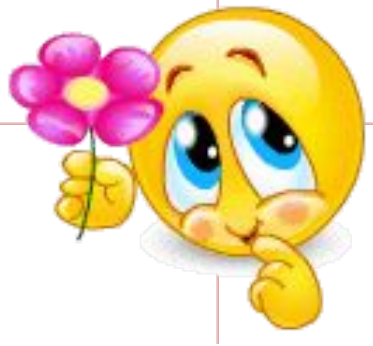