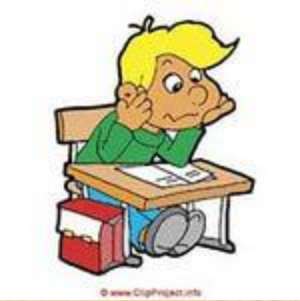

Решение задач по теме «Четырехугольники»

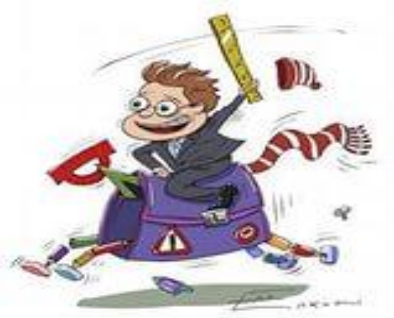

Урок геометрии в 8 классе

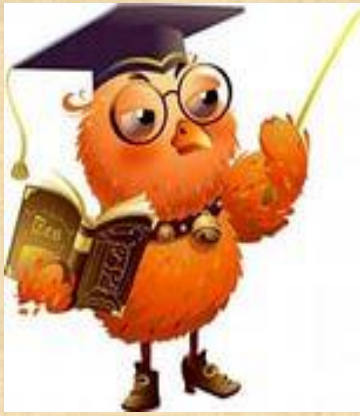

КЛАССИФИКАЦИЯ

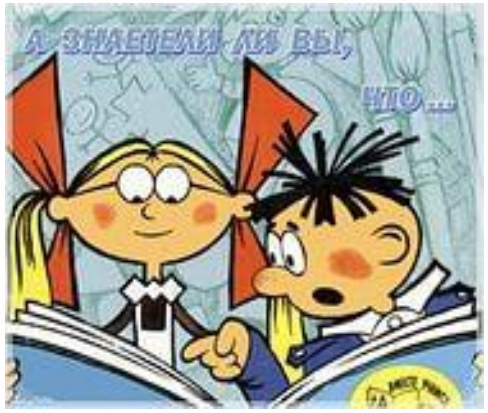

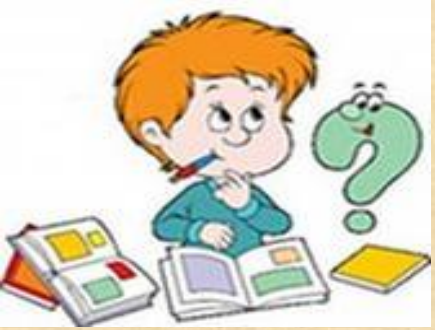

четырёхугольников

- Четырёхугольник
  - Параллелограмм
    - Ромб
    - Прямоугольник
      - Квадрат
  - Трапеция

РЕШИТЬ УСТНО

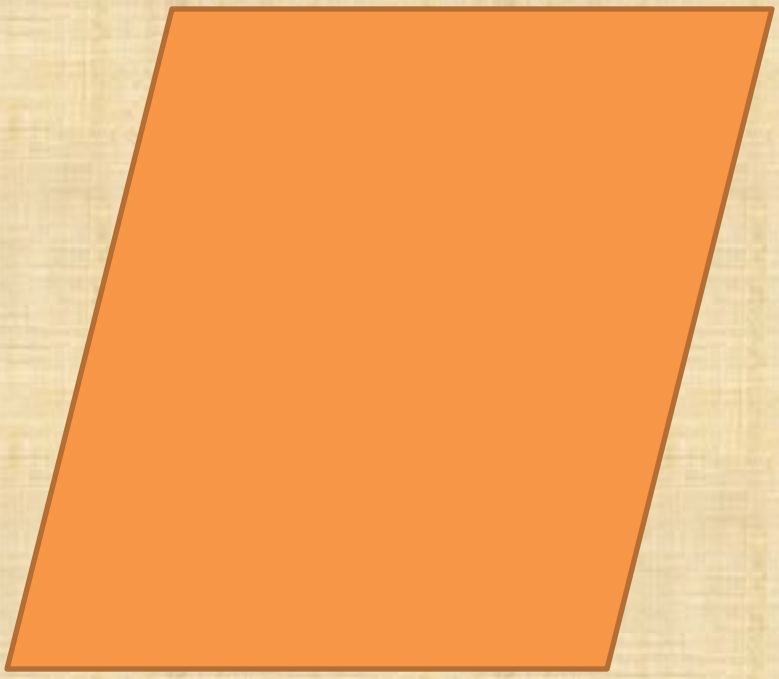

Периметр параллелограмма равен 36 см, а одна из сторон в два раза больше другой. Чему равна наименьшая из его сторон?

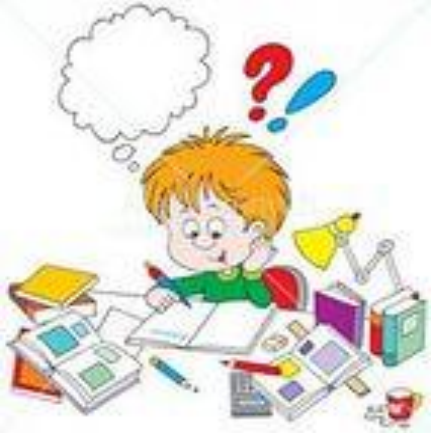

В трапеции АВСД угол А равен 37°, угол С равен 123°. Чему равна сумма градусных мер углов В и Д?

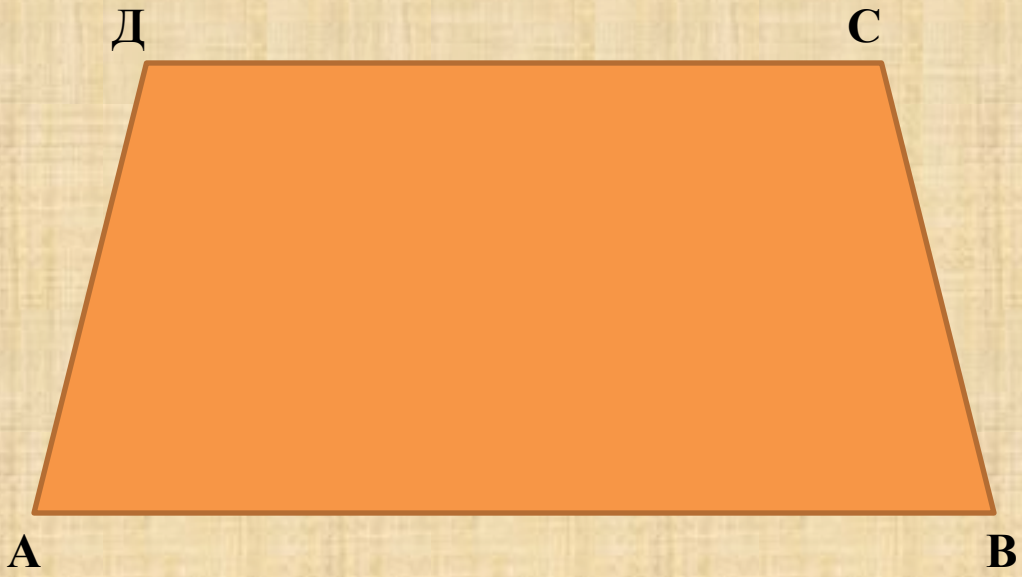

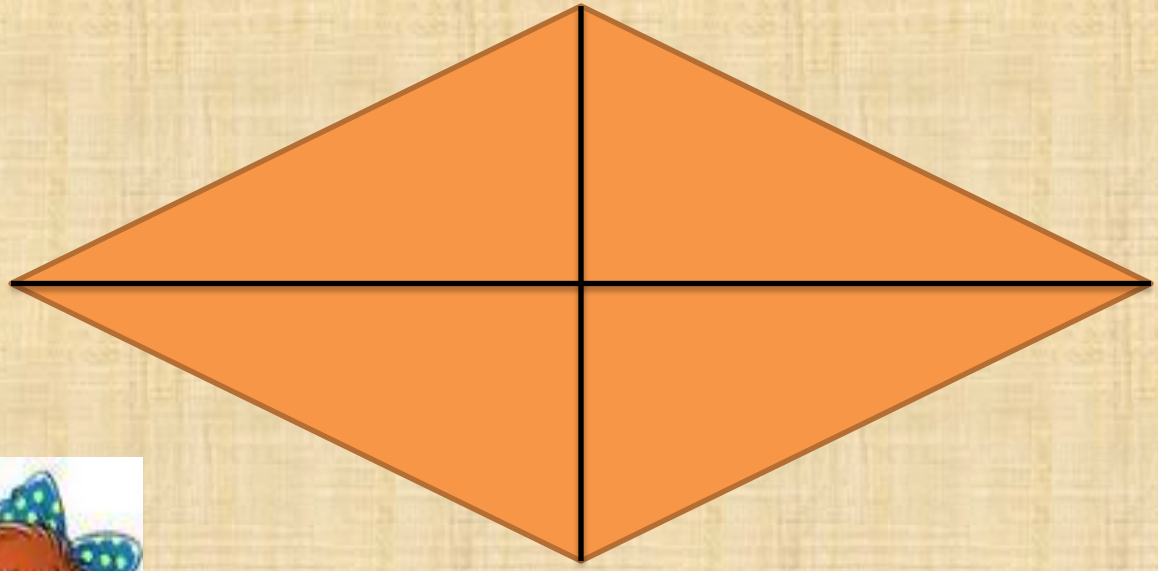

Диагонали ромба составляют с его стороной углы, один из которых на 20° меньше другого. Чему равен больший угол ромба?

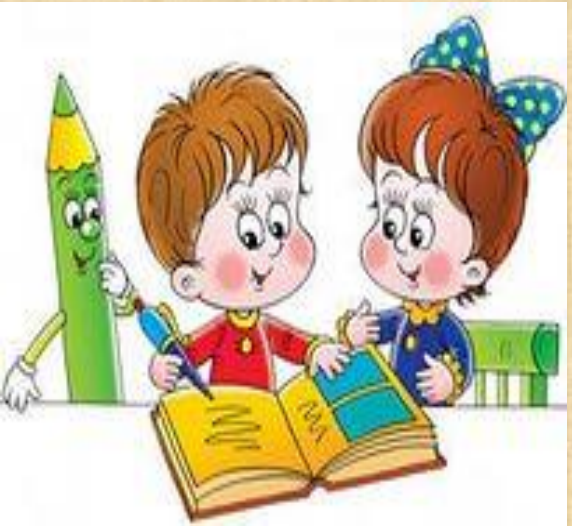

ПРЯМОУГОЛЬНИК

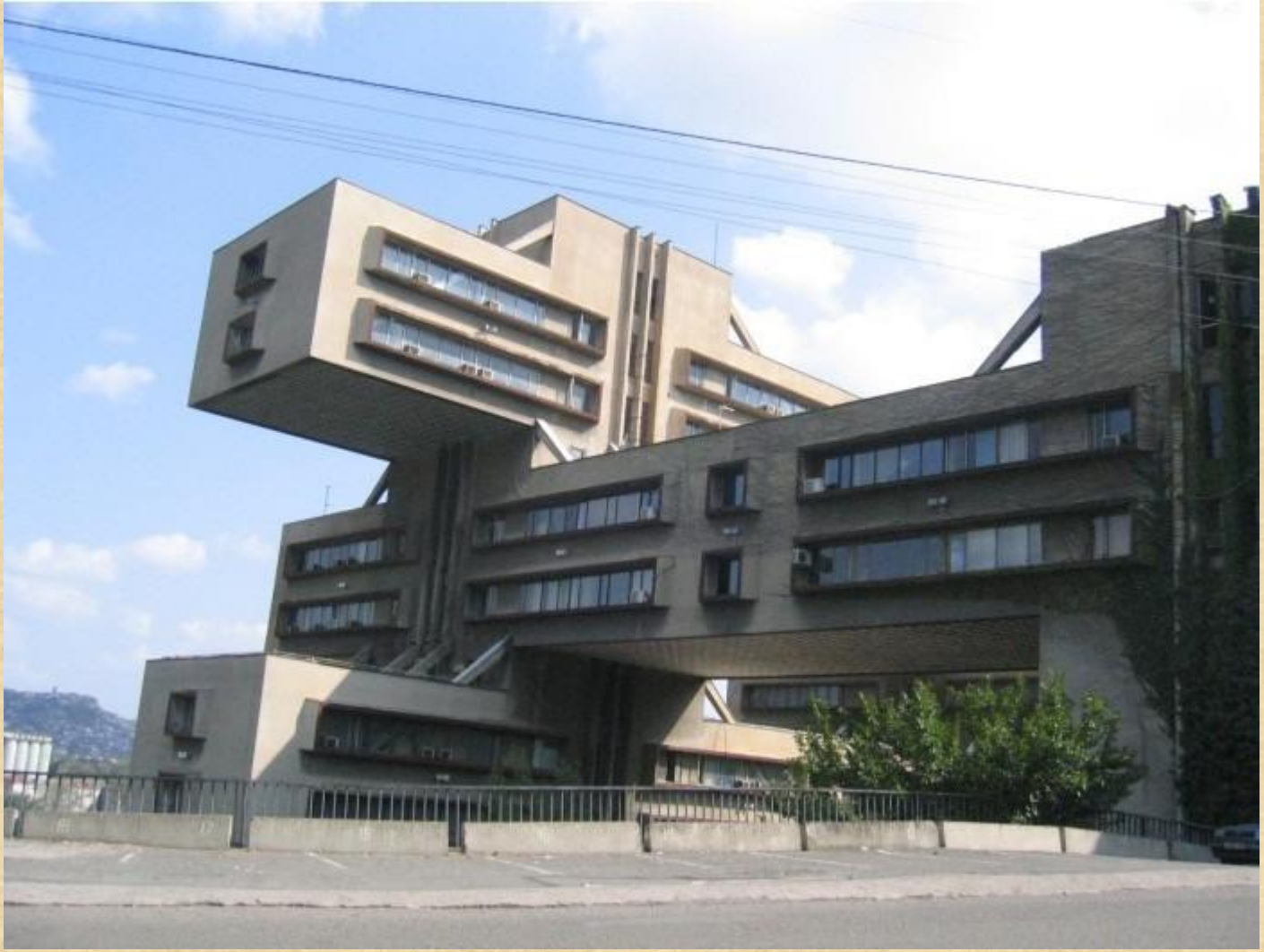

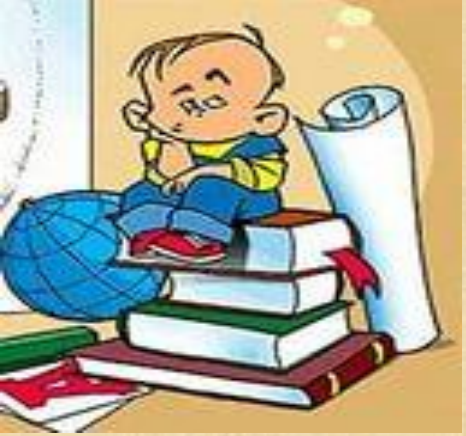

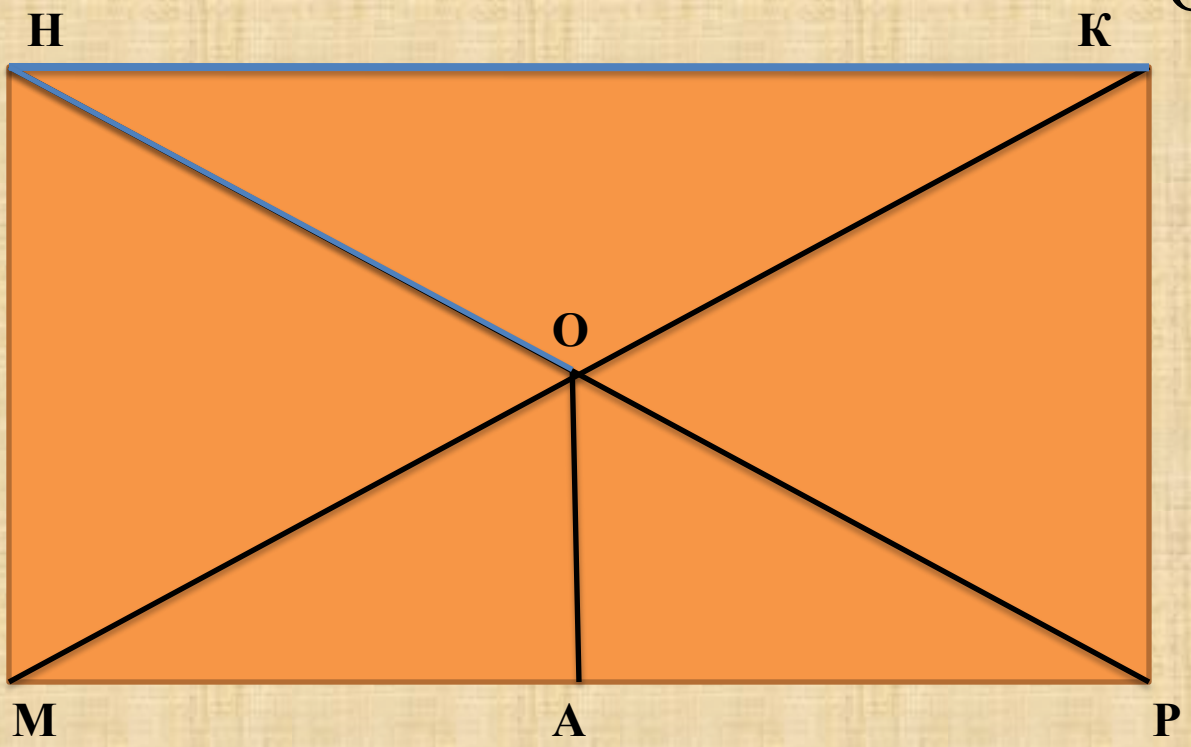

В прямоугольнике МРКН диагонали пересекаются в точке О. Отрезок ОА является высотой треугольника МОР, угол АОР равен 15°. Чему равен угол ОНК?

ПАРАЛЛЕЛОГРАММ

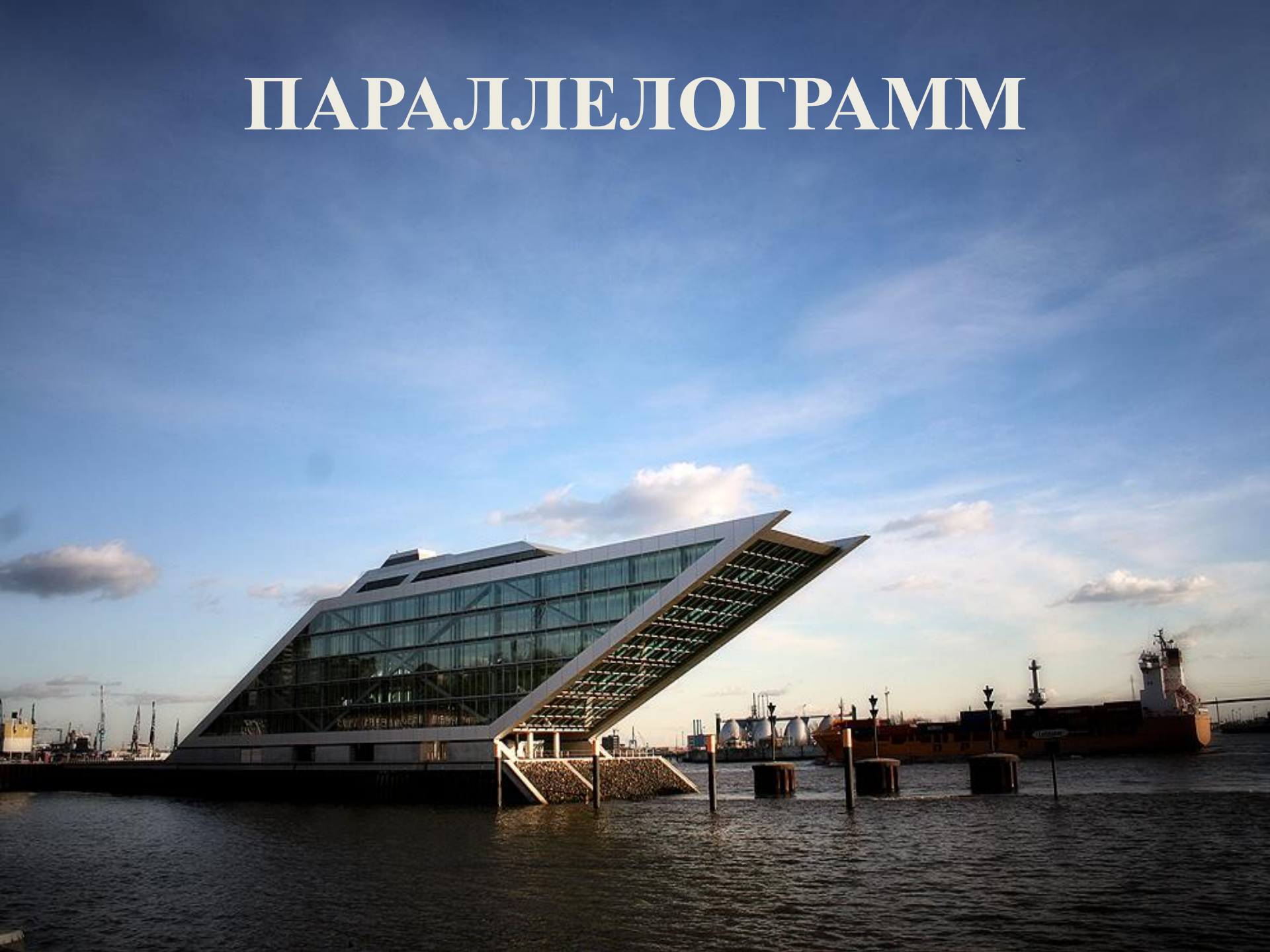

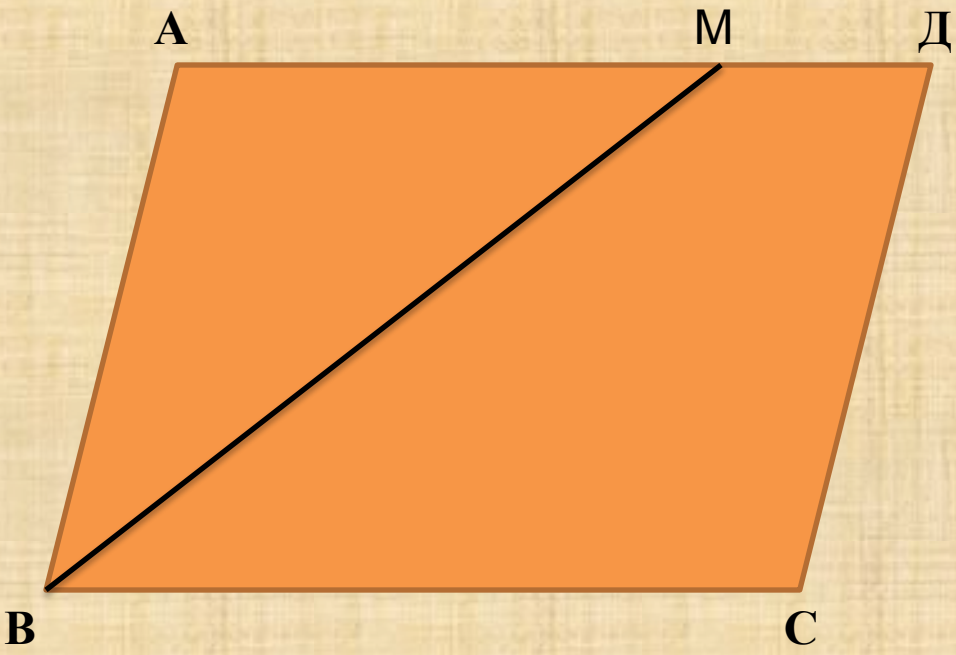

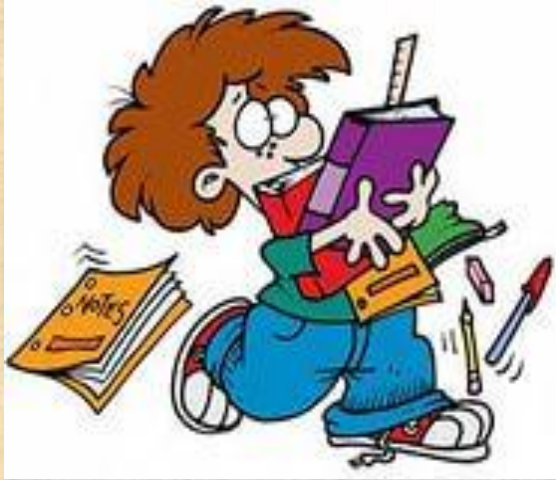

В параллелограмме АВСД биссектриса угла В пересекает сторону АД в точке М так, что АМ=8 см, МД=4 см. Чему равен периметр параллелограмма?

РОМБ

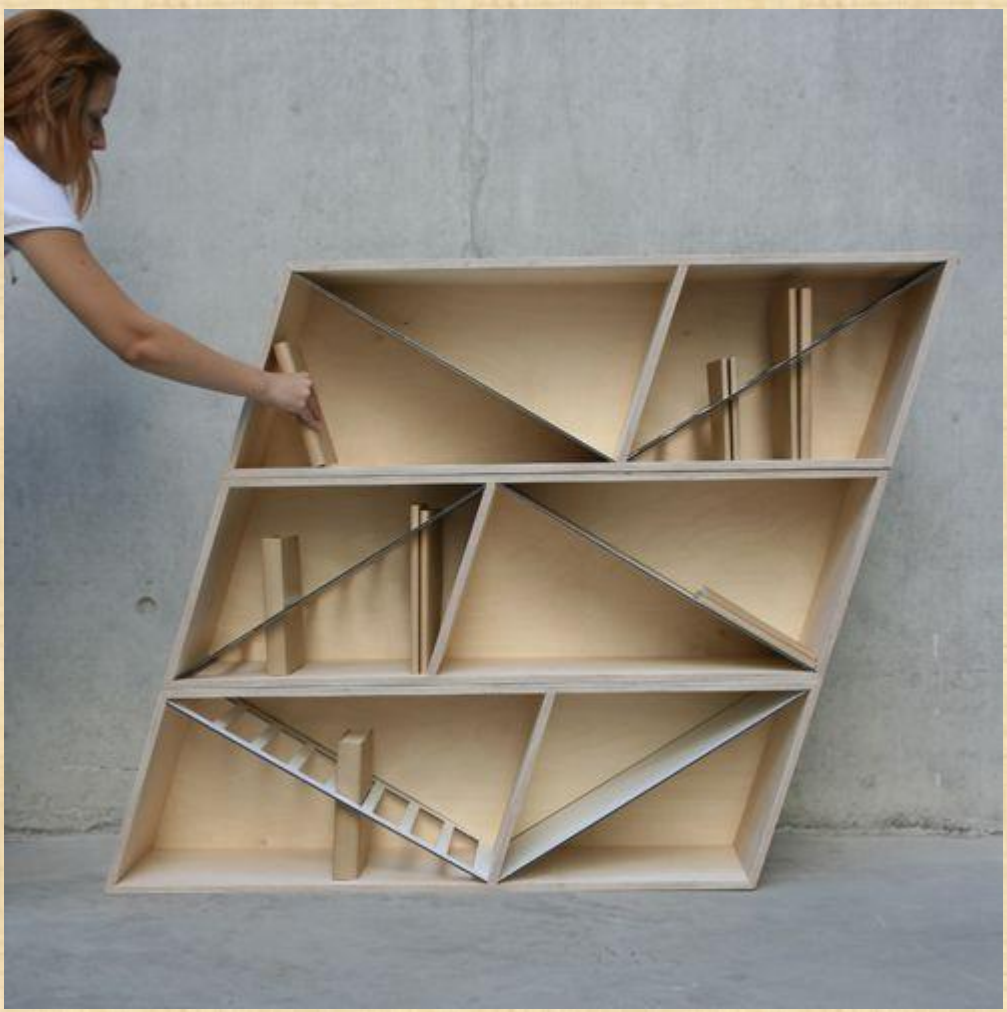

Полка имеет форму ромба с острым углом 30°. Расстояние от вершины тупого угла до противоположной стороны равно 1м. Какой длины нужно купить кромку, чтобы обработать края этой полки?

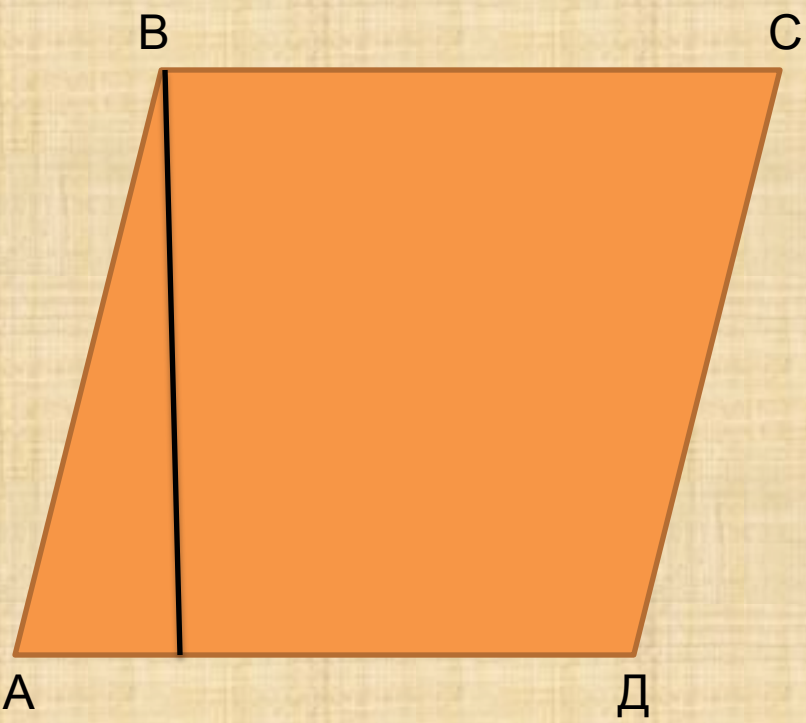

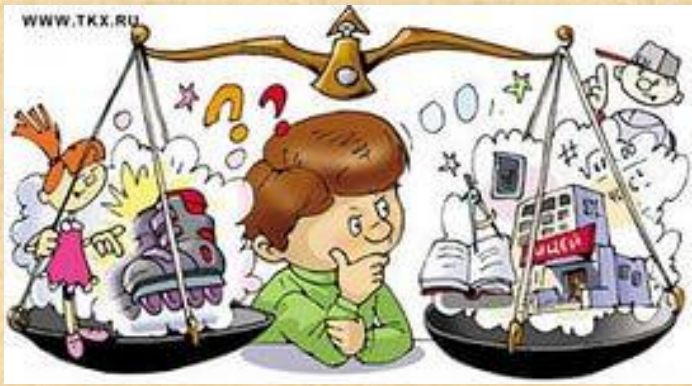

Полка имеет форму ромба с острым углом 30°. Расстояние от вершины тупого угла до противоположной стороны равно 1м. Какой длины нужно купить кромку, чтобы обработать края этой полки?

ТРАПЕЦИЯ

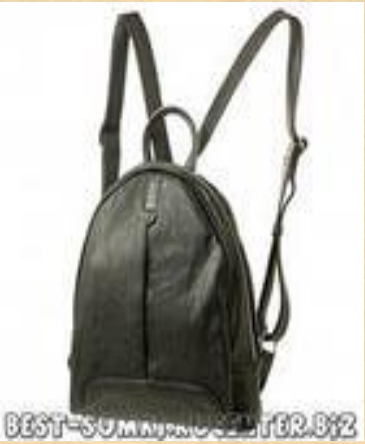

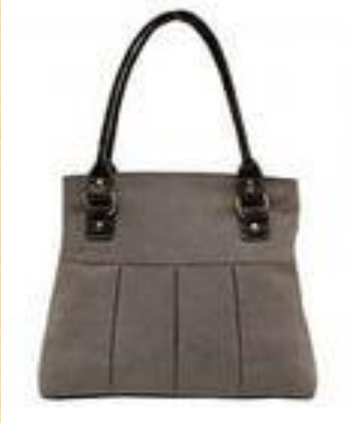

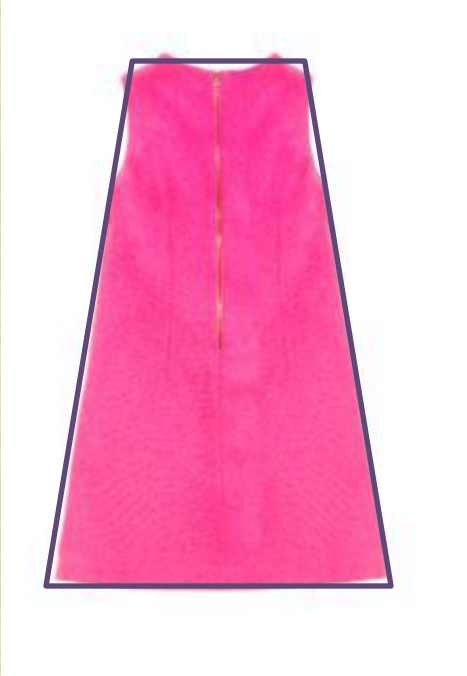

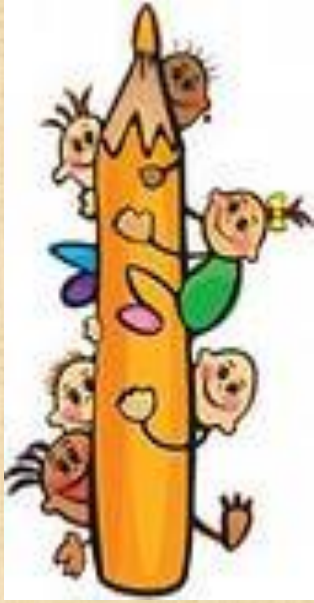

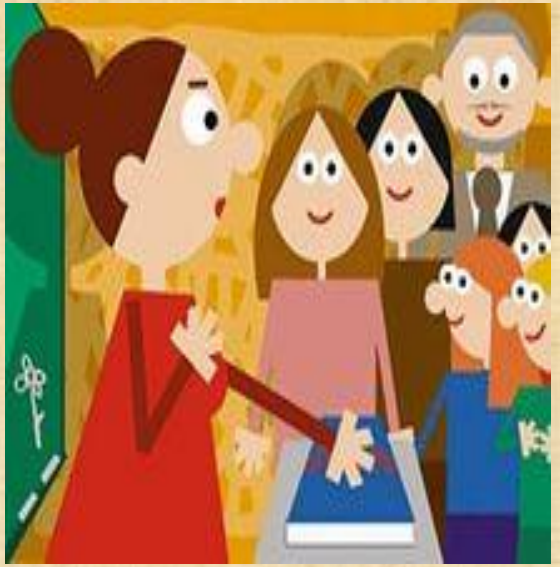

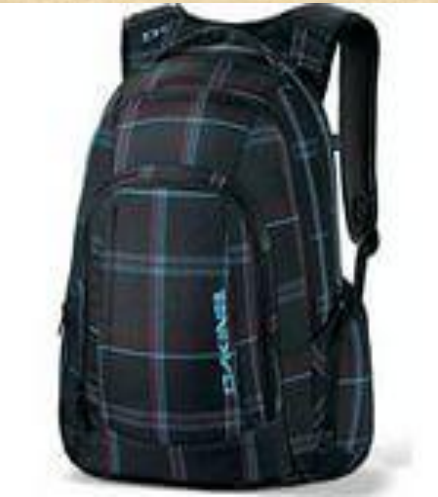

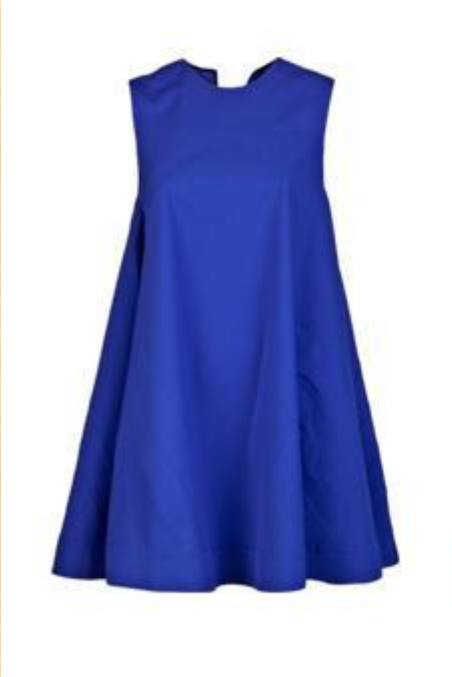

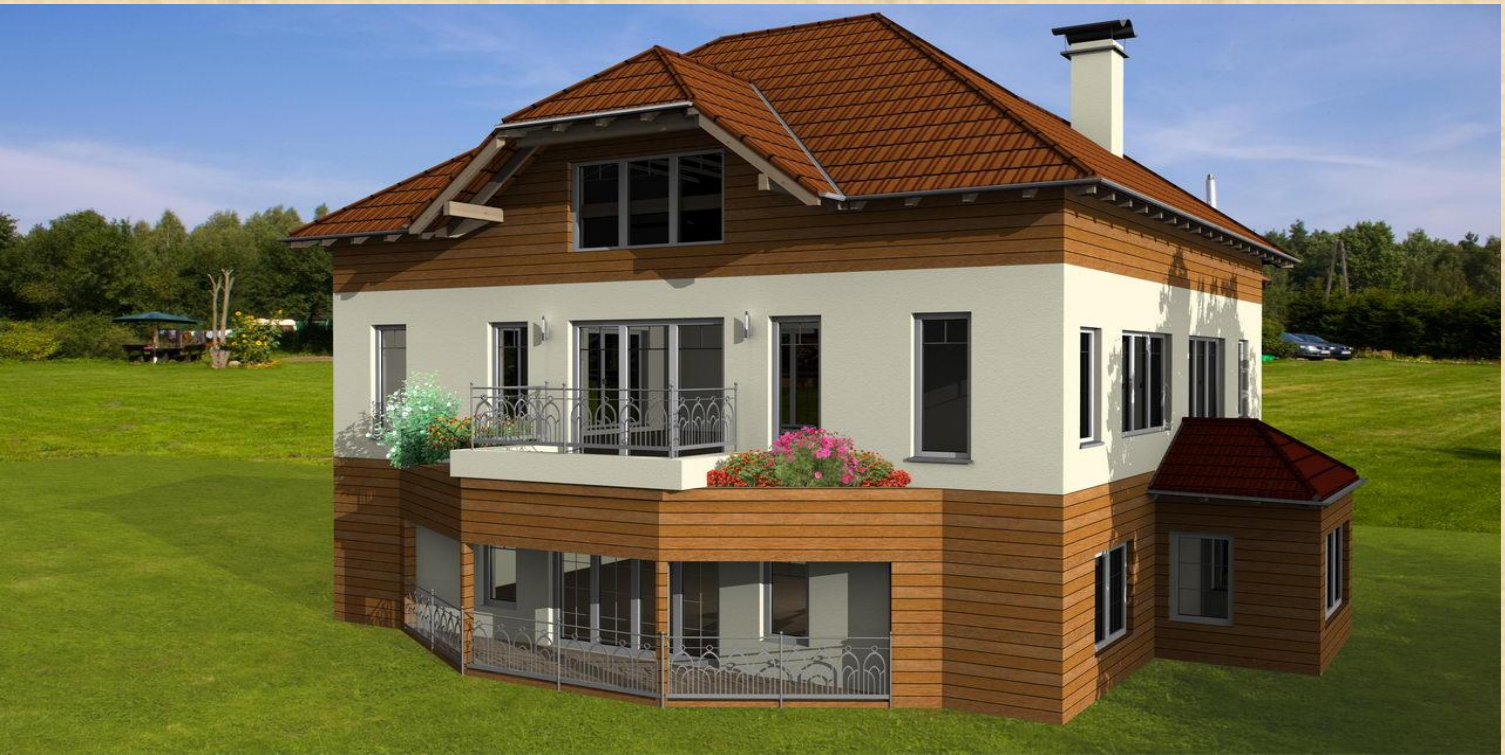

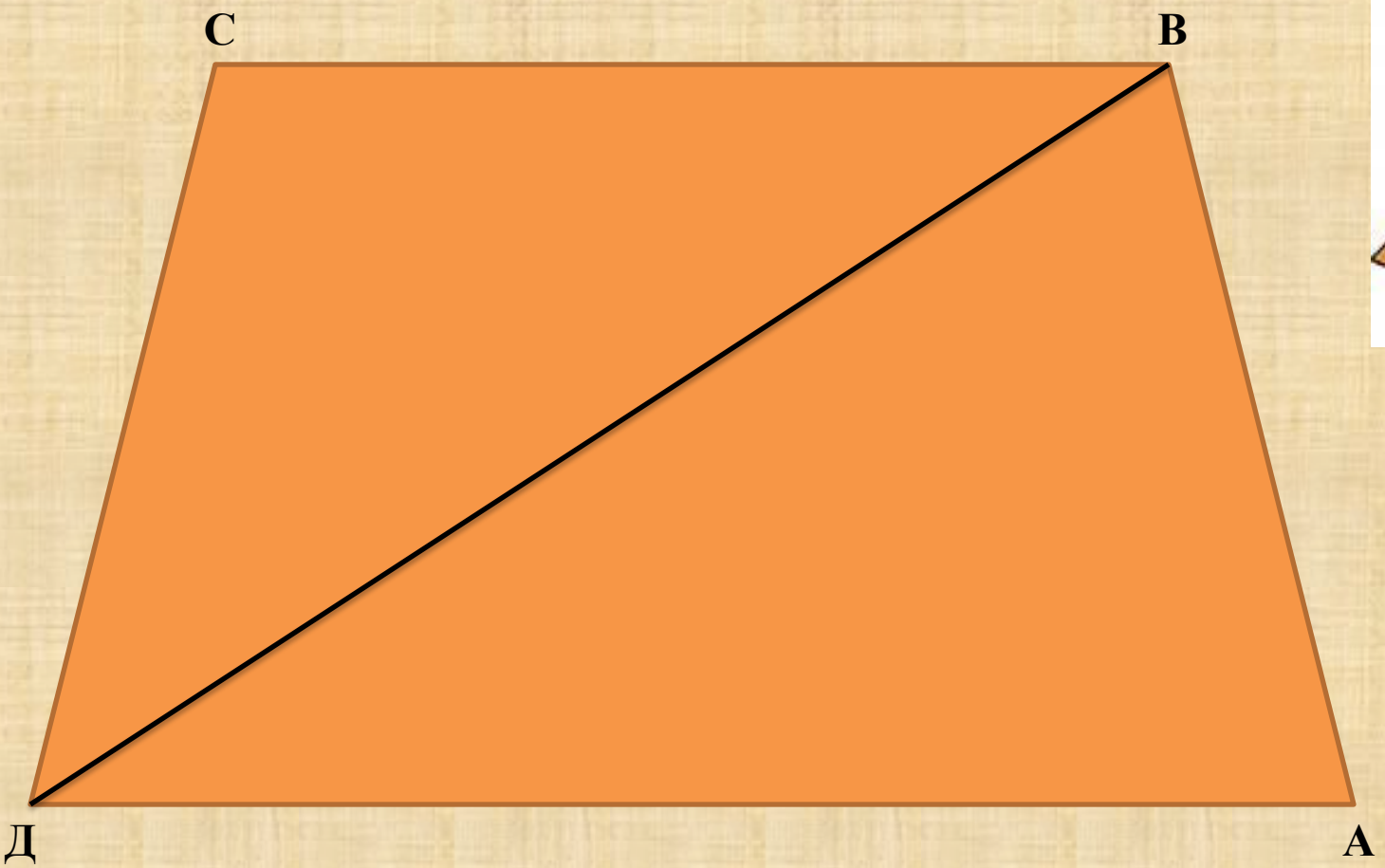

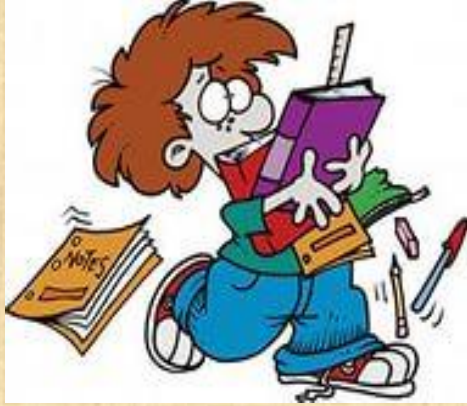

Участок имеет форму трапеции. Диагональ перпендикулярна боковой стороне и образует со сторонами трапеции углы в 30°.Длина забора, окружающего участок равна 150 м.
Найдите длину большей стороны участка.

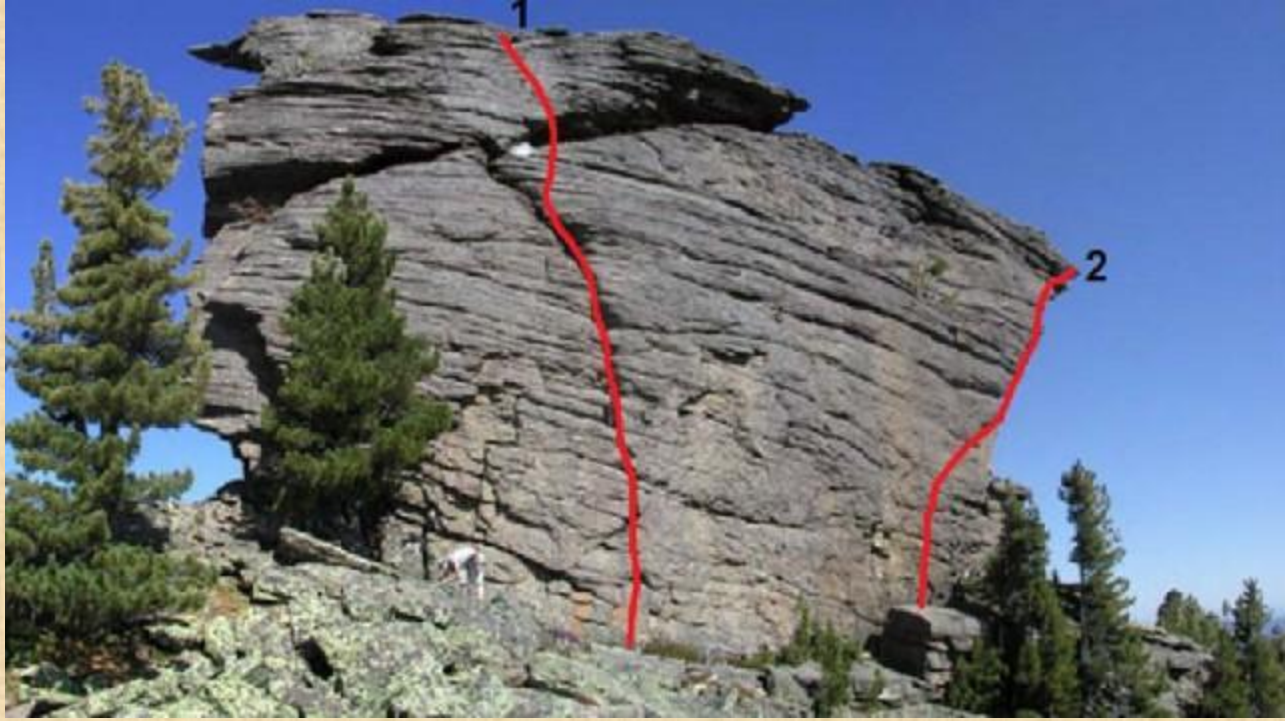

Участок имеет форму трапеции. Диагональ перпендикулярна боковой стороне и образует со сторонами трапеции углы в 30°.Длина забора, окружающего участок равна 150 м.
Найдите длину большей стороны участка.

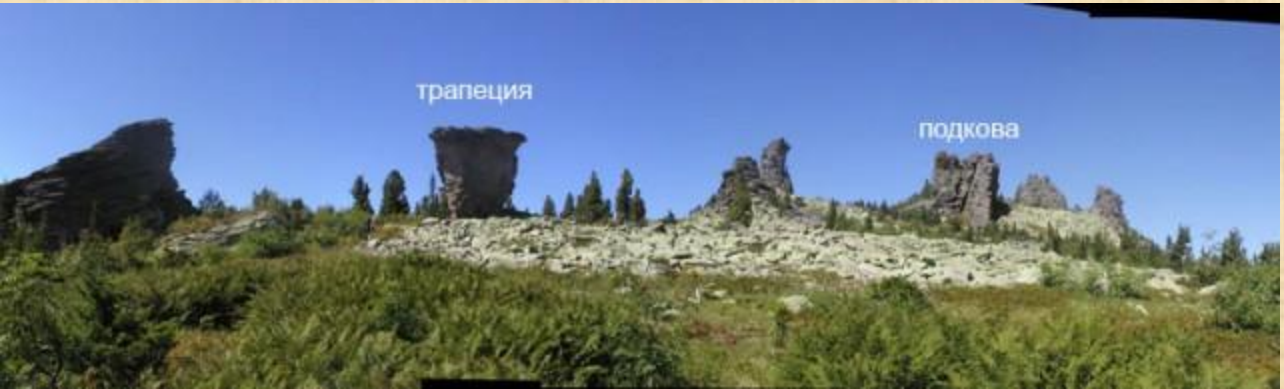

Скальный район "Верблюды" находится на территории горнолыжного комплекса расположенного на г. Зеленая (1270м) в пос. Шерегеш Кемеровская область.

Это тоже ТРАПЕЦИЯ

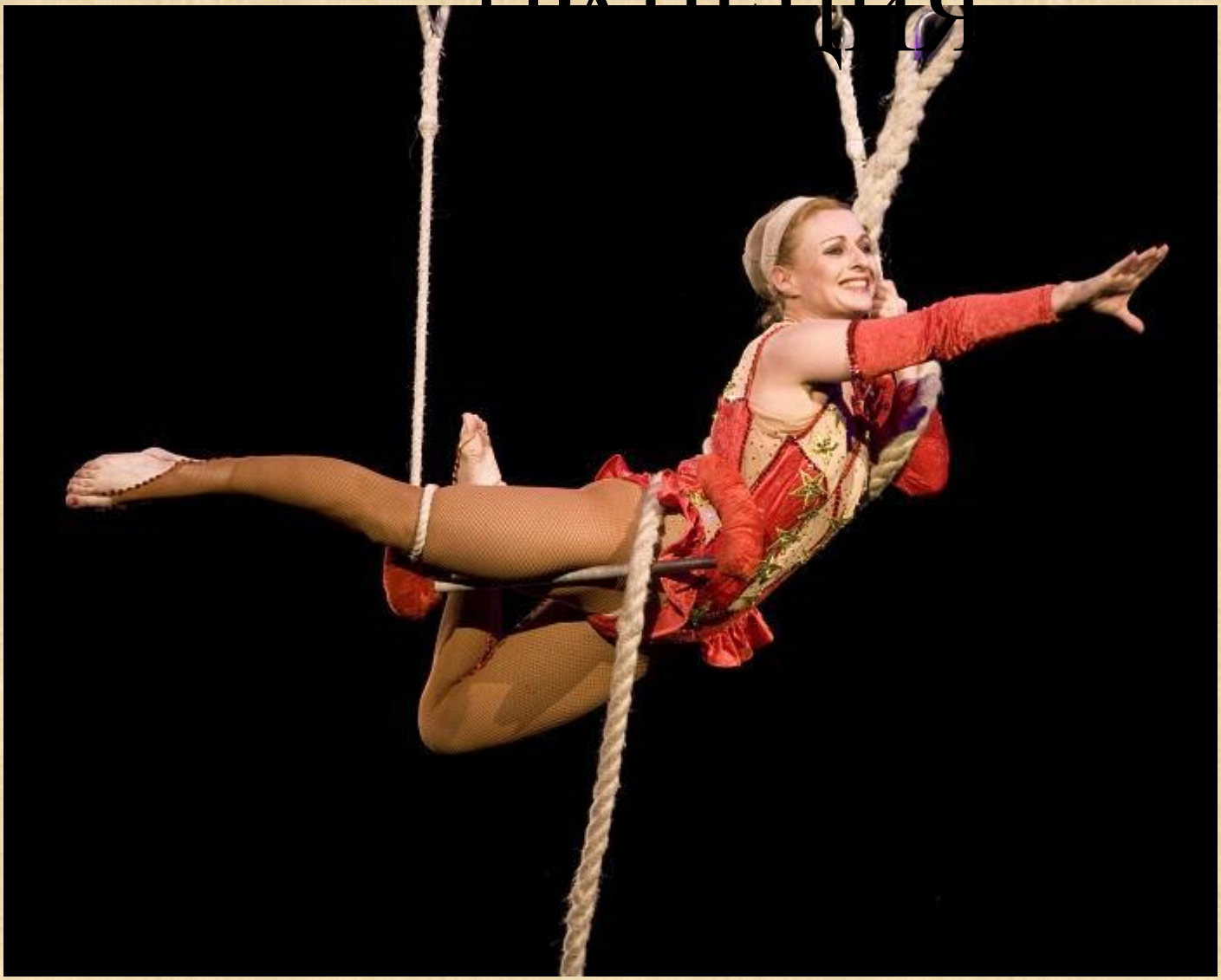

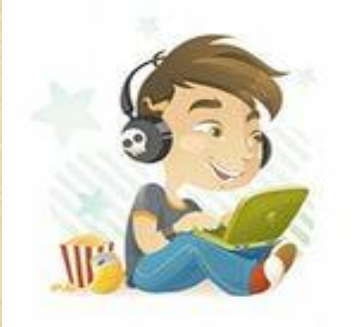

ДОМАШНЕЕ ЗАДАНИЕ

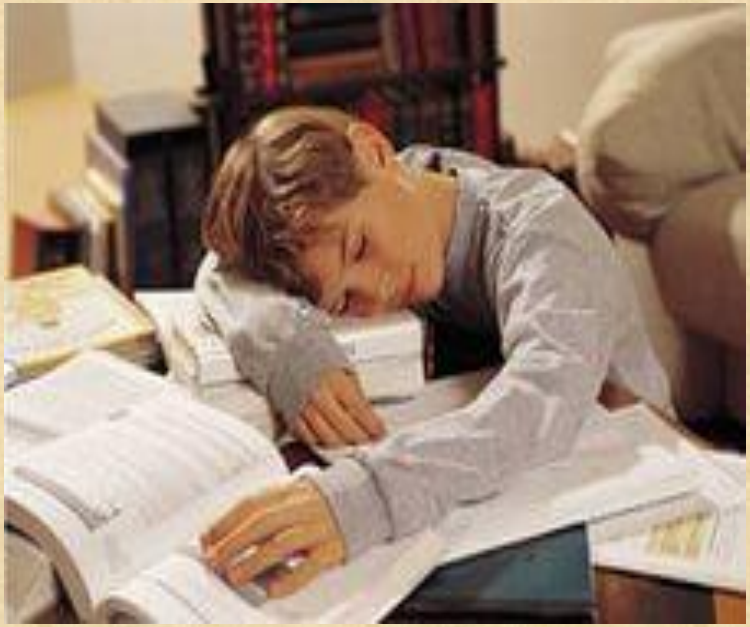

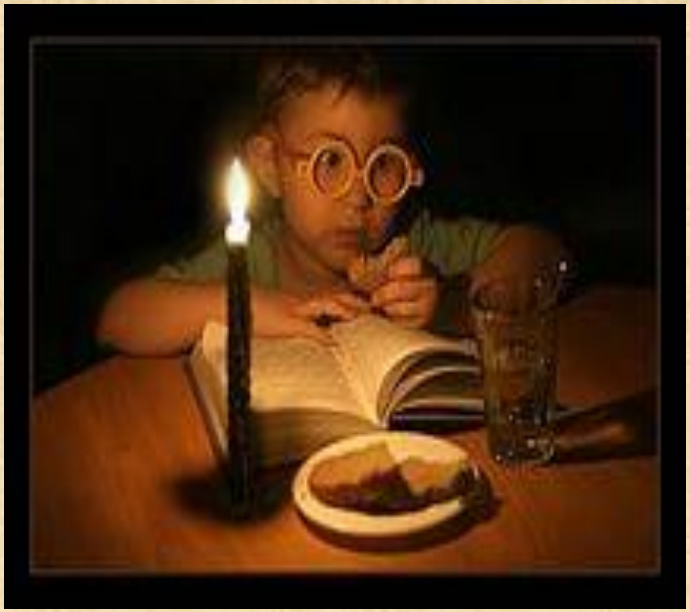

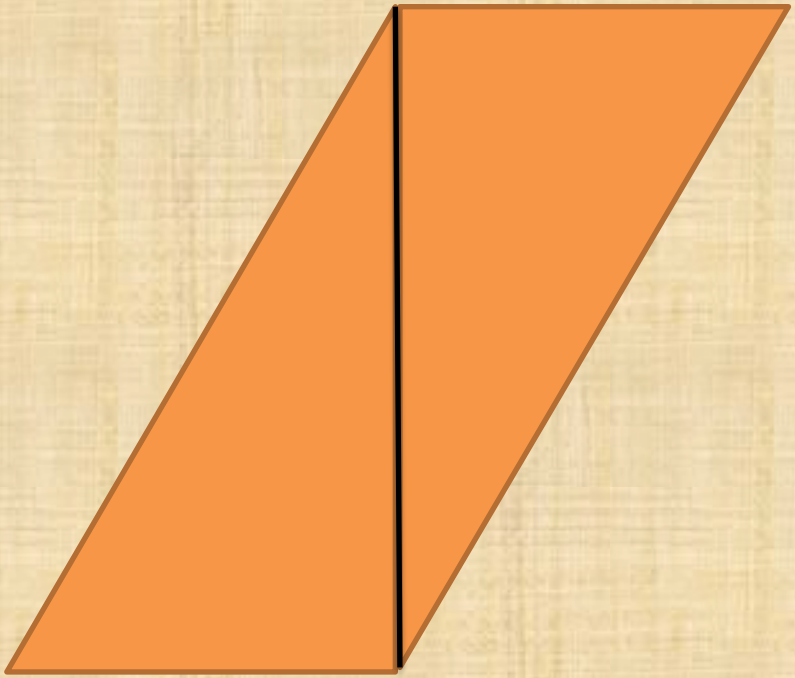

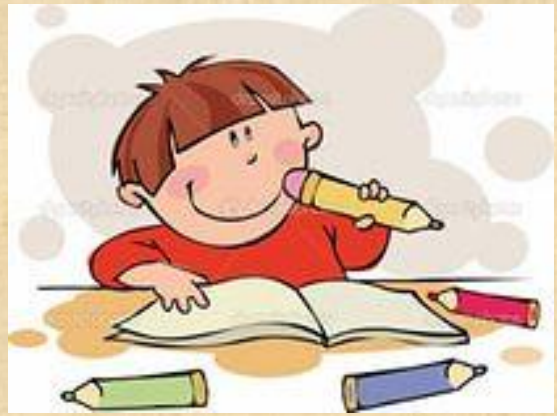

Найдите больший угол параллелограмма, если одна из его диагоналей является высотой и равна половине неперпендикулярной к ней стороны параллелограмма

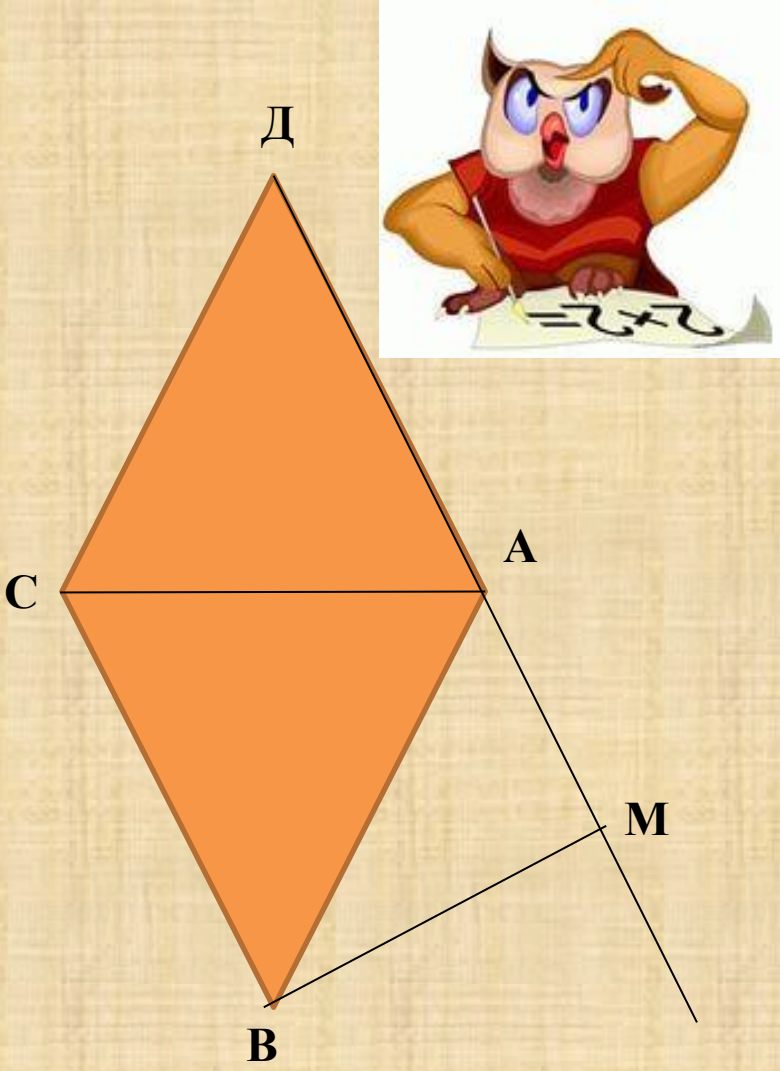

Высота ВМ, проведенная из вершины угла ромба, образует со стороной АВ угол 30°, длина диагонали АС равна 6 см. Найдите длину АМ, если точка м лежит на продолжении стороны АД.

Четырехугольники

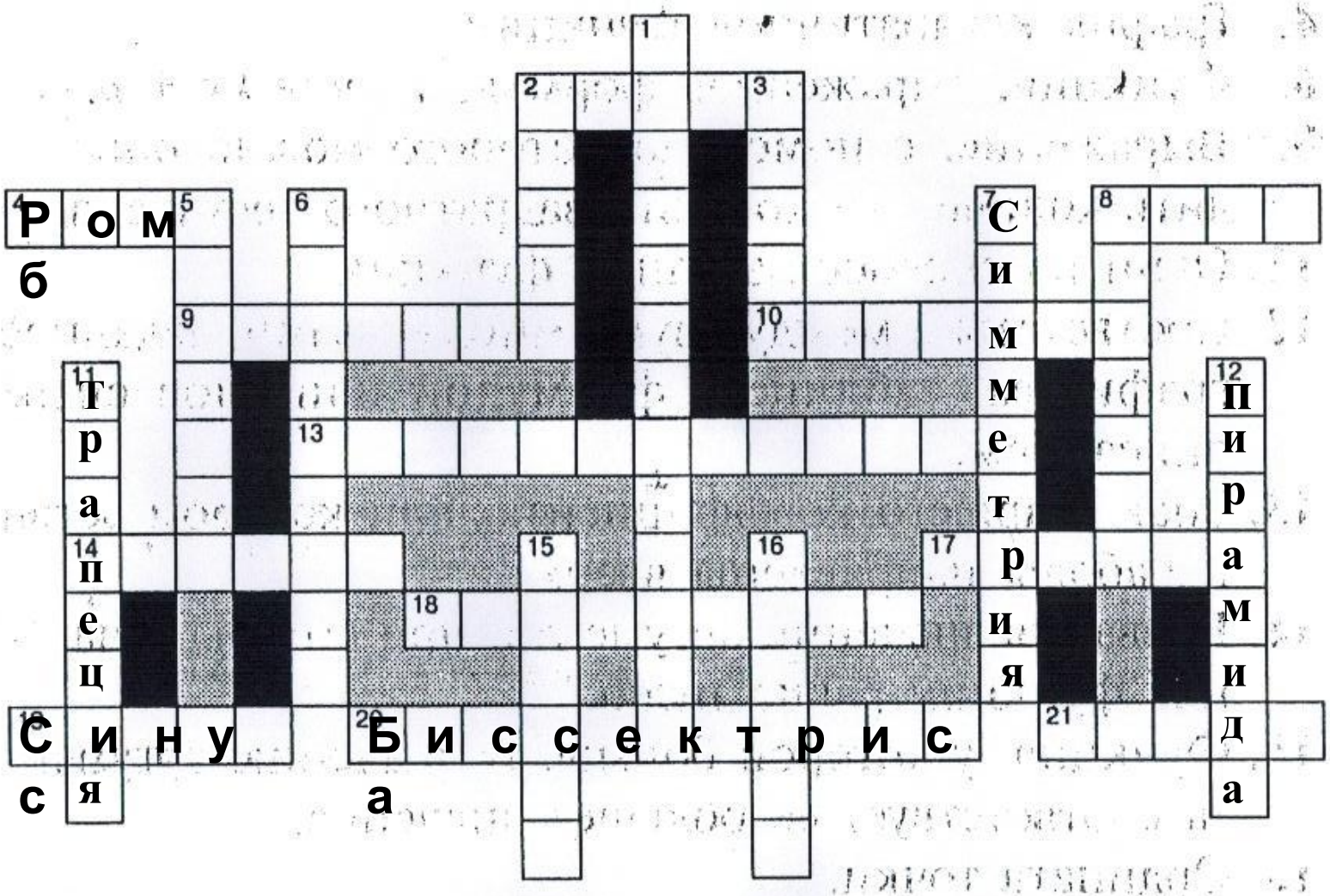