На сколько больше?

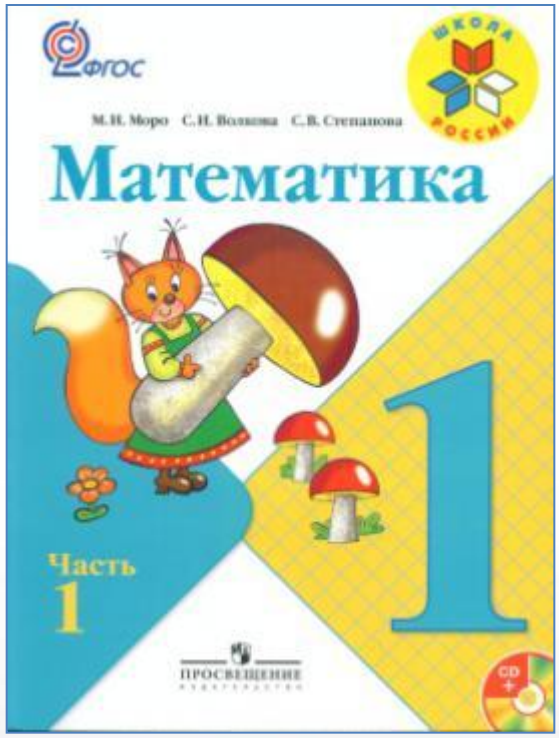

На сколько меньше?

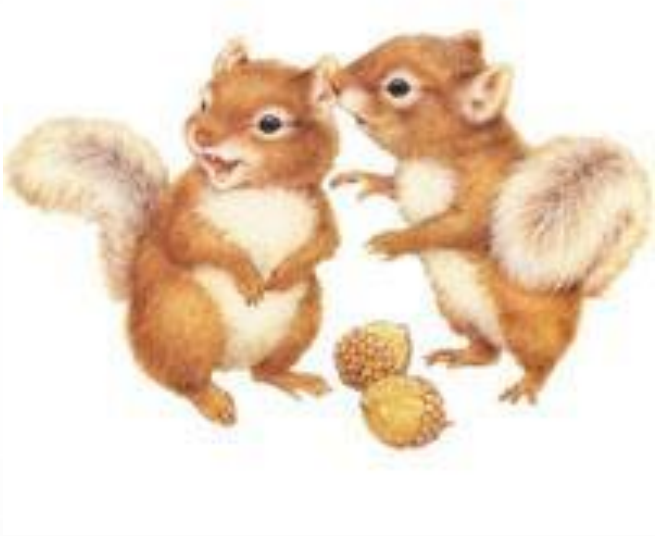

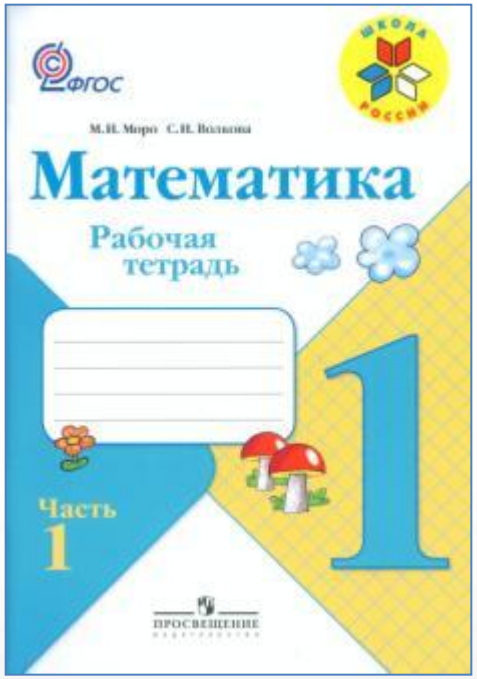

СЧЁТ ПРЕДМЕТОВ

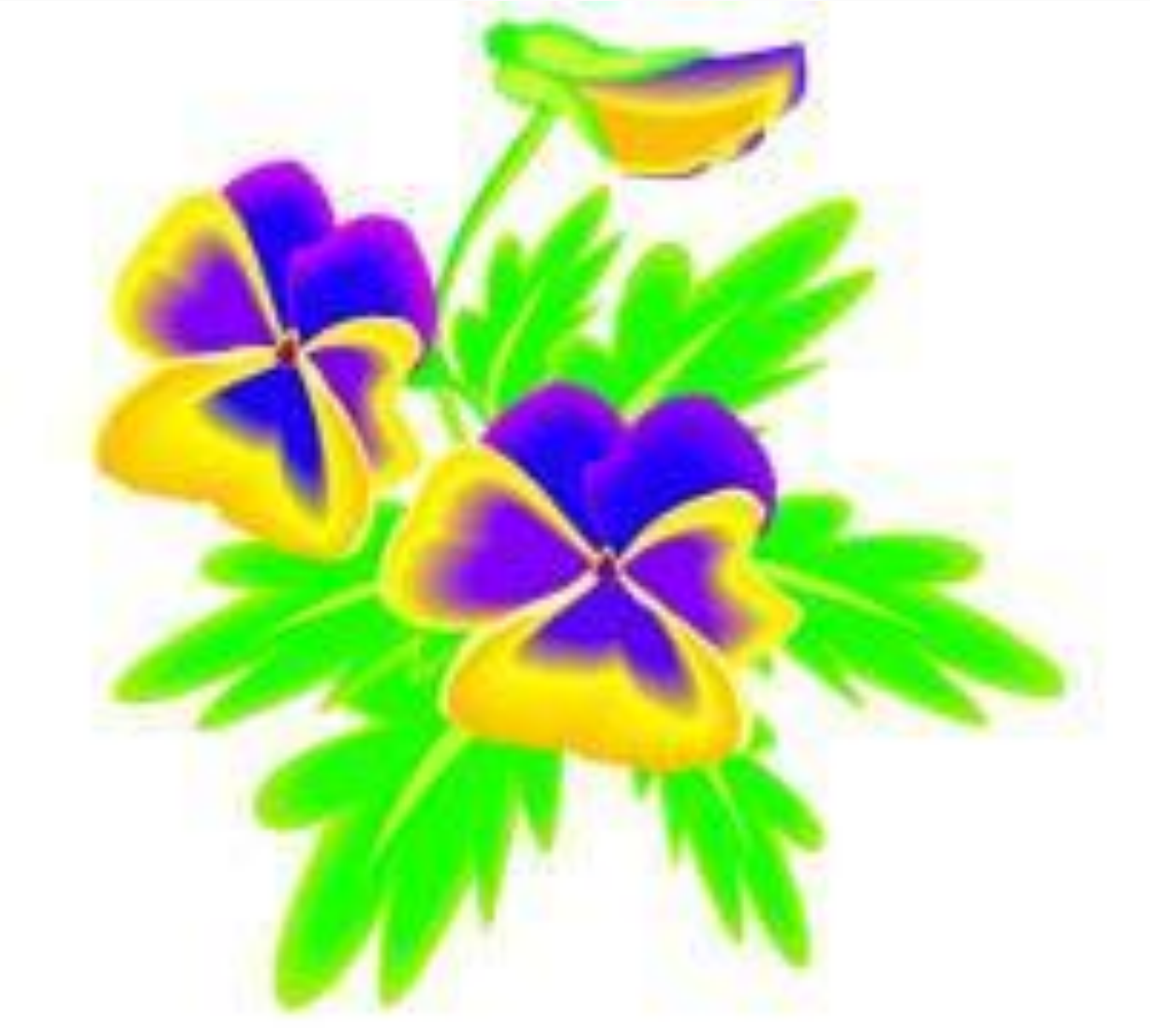

3

СЧЁТ ПРЕДМЕТОВ

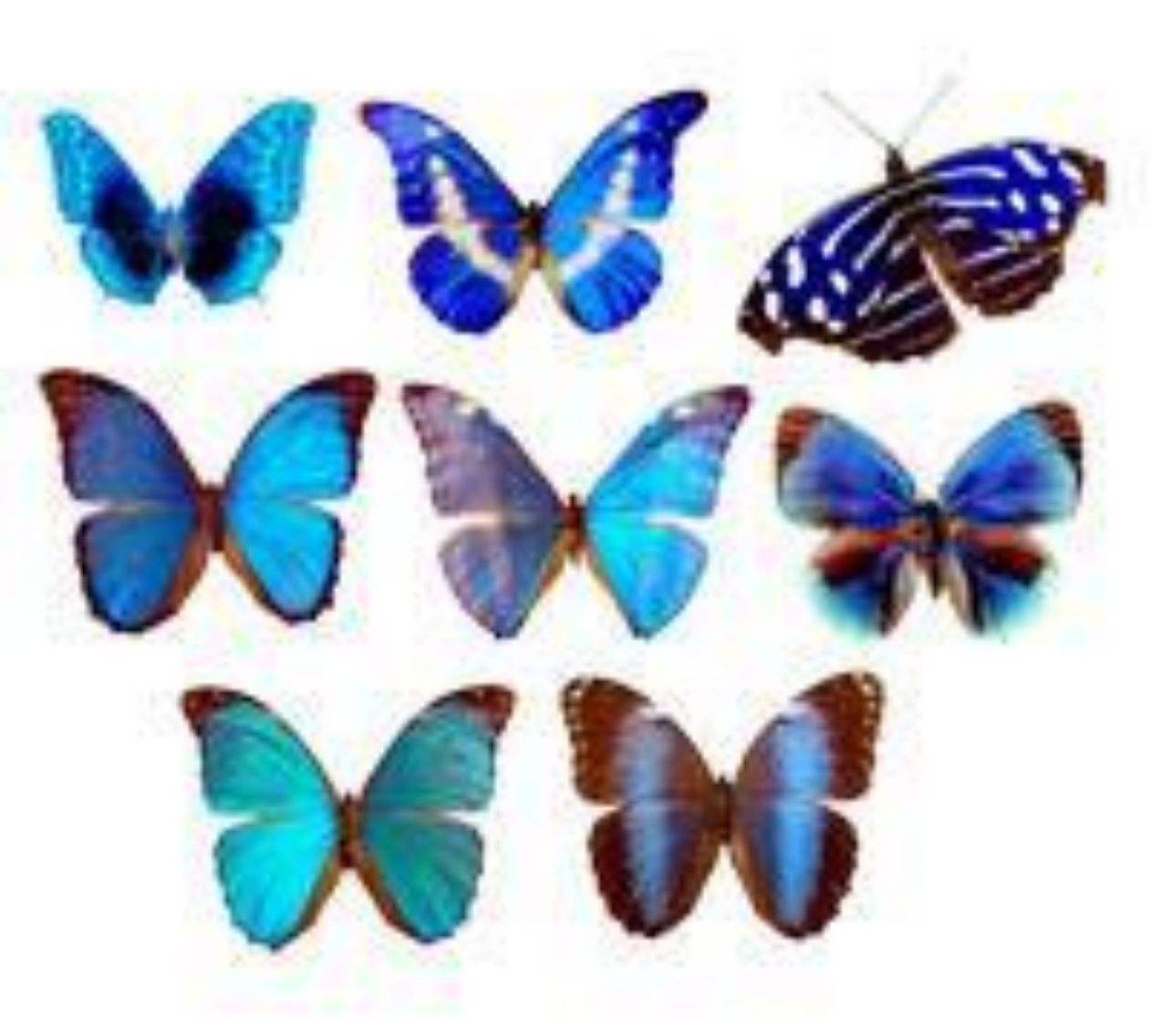

8

СЧЁТ ПРЕДМЕТОВ

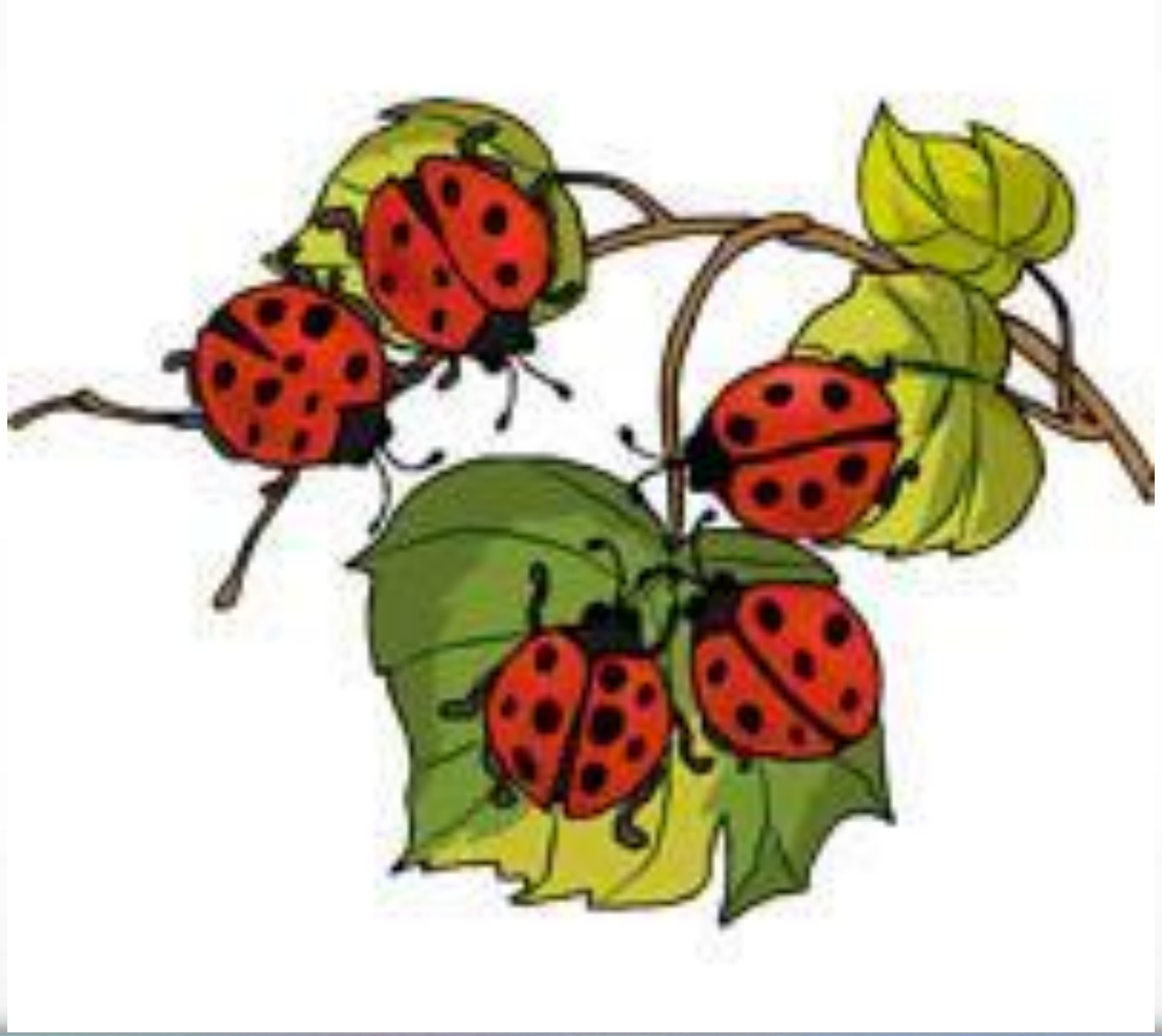

5

СЧЁТ ПРЕДМЕТОВ

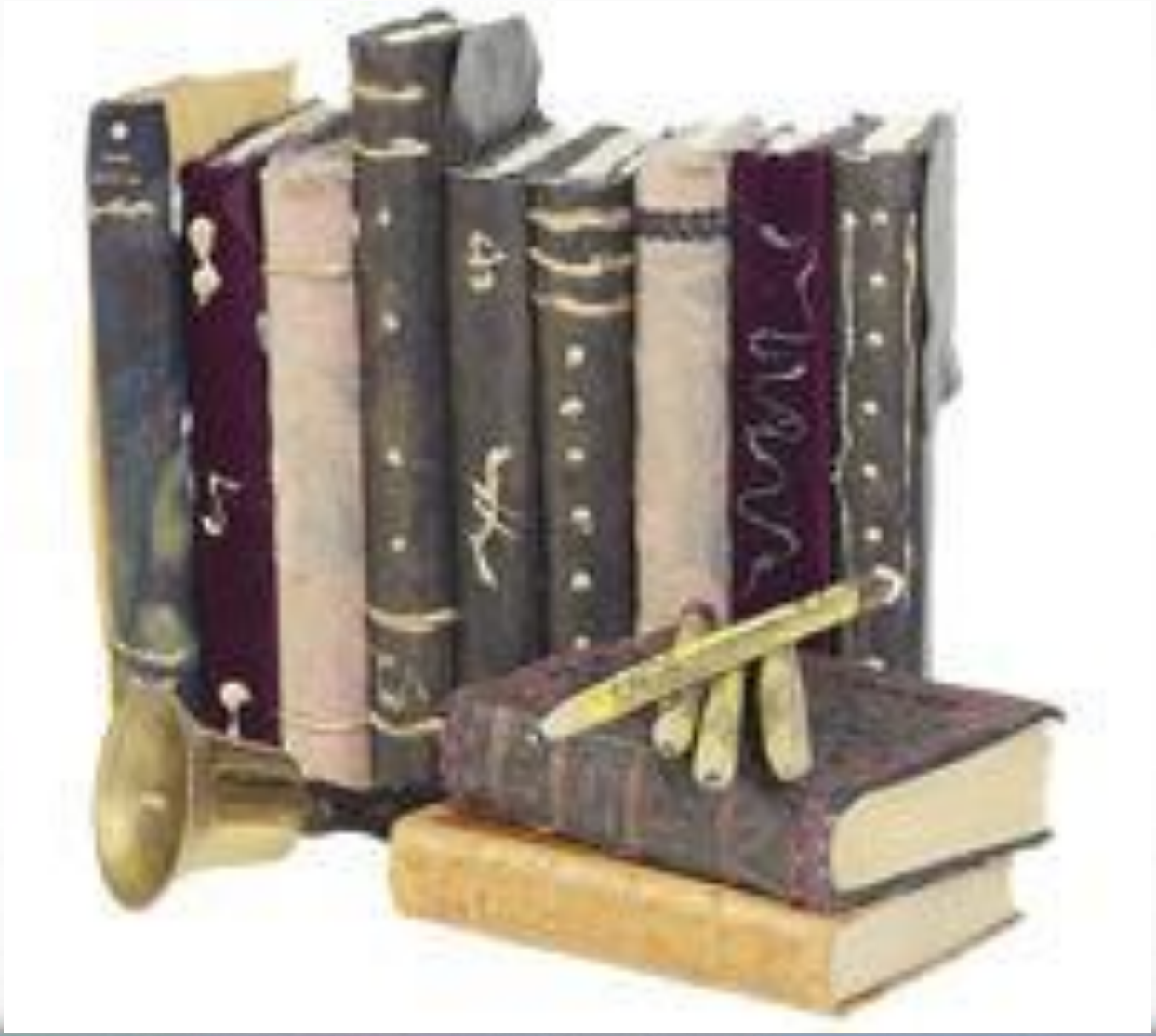

11

СЧЁТ ПРЕДМЕТОВ

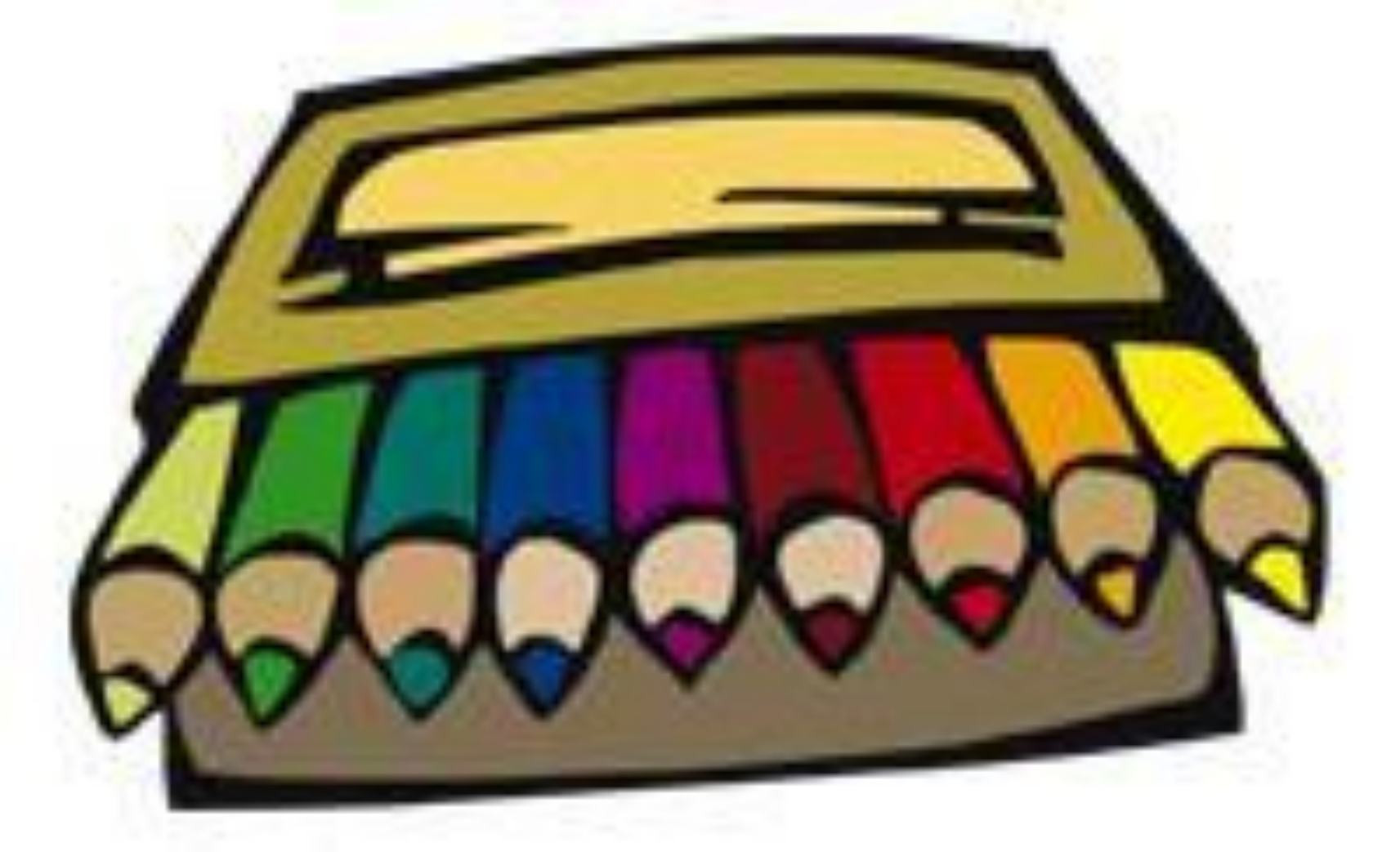

9

Слушай и считай !

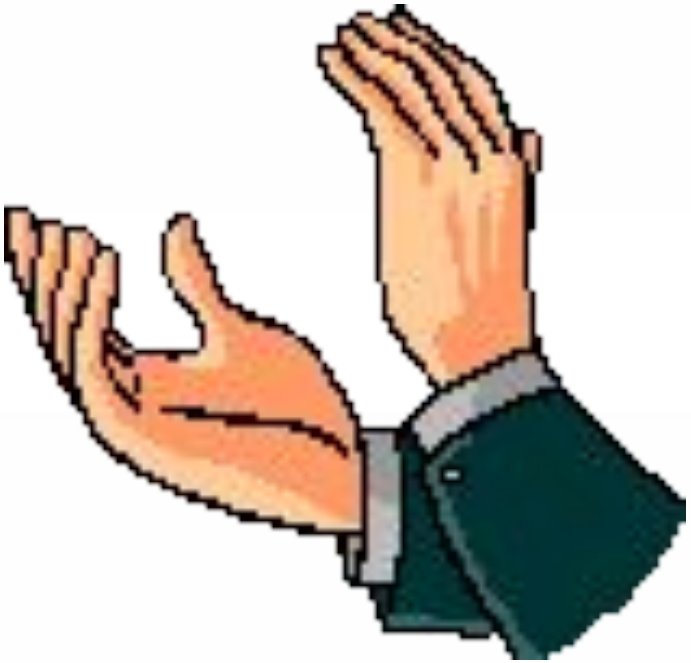

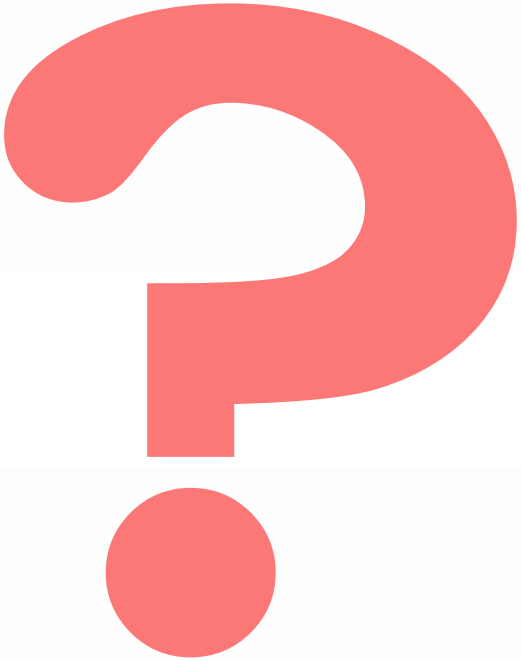

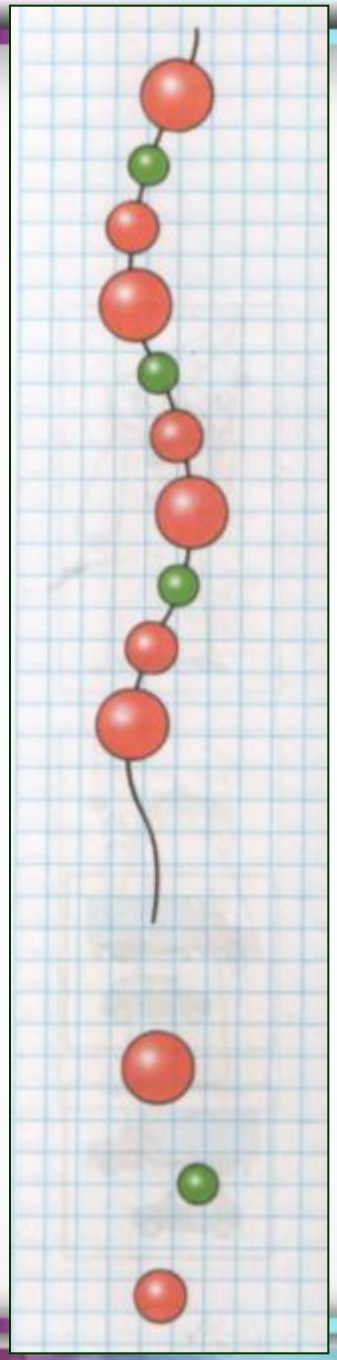

Бусинки

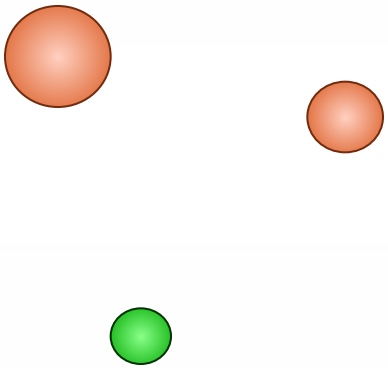

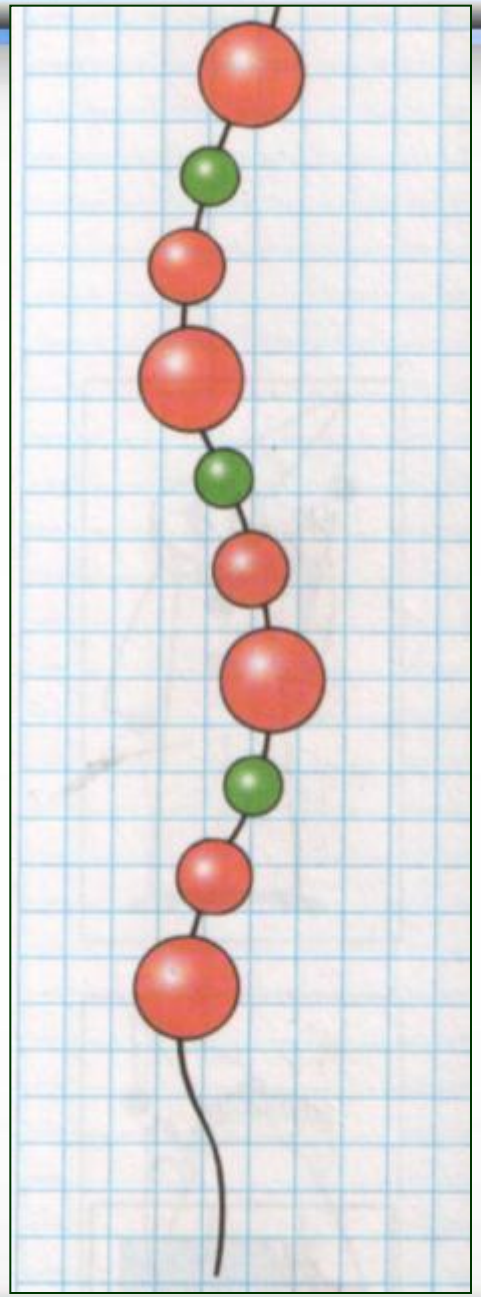

ФГОС

ШКОЛА РОССИИ

Математика

Электронное приложение
к учебнику М. И. Моро

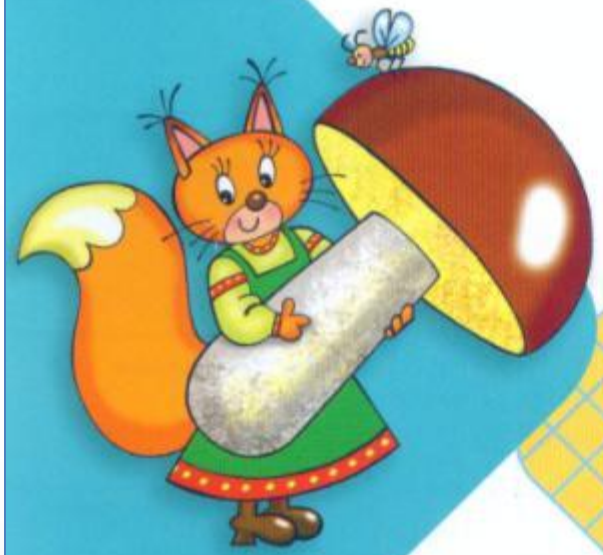

1

ПРОСВЕЩЕНИЕ
ИЗДАТЕЛЬСТВО

Физкультминутка

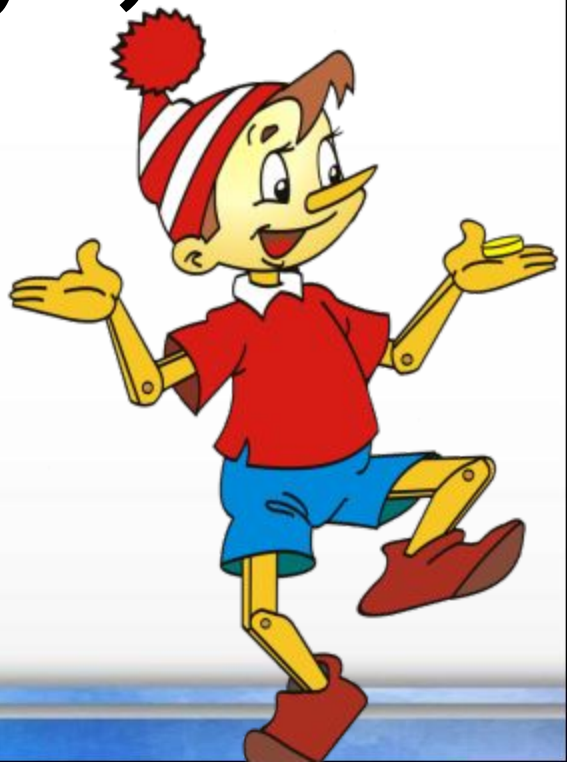

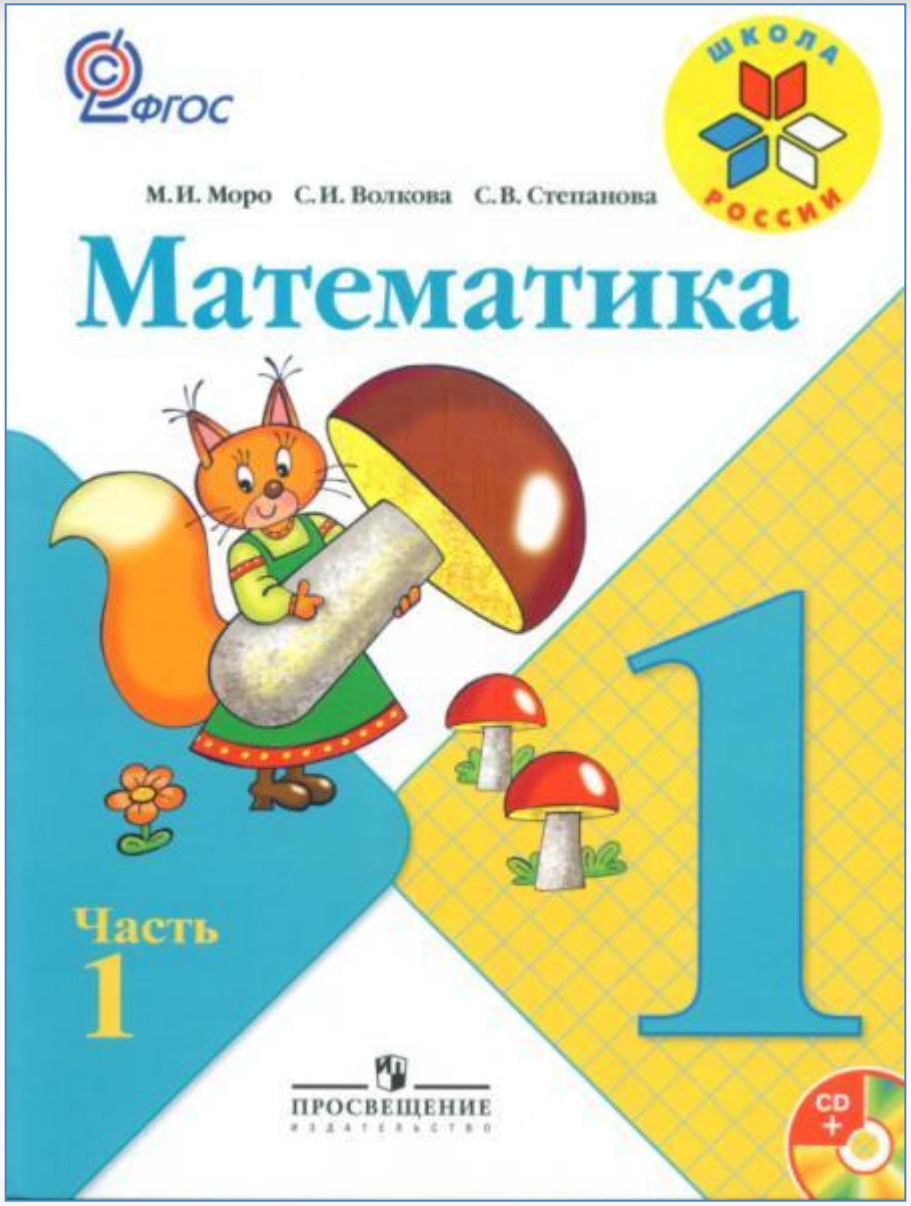

Буратино потянулся,
Раз нагнулся, два нагнулся,
Руки вытянул, согнул,
И по улице шагнул.

ФГОС
ШКОЛА РОССИИ
М.И. Моро С.И. Волкова С.В. Степанова
Математика
Часть 1
1
ПРОСВЕЩЕНИЕ
ИЗДАТЕЛЬСТВО
CD +

Стр. 12 – 13

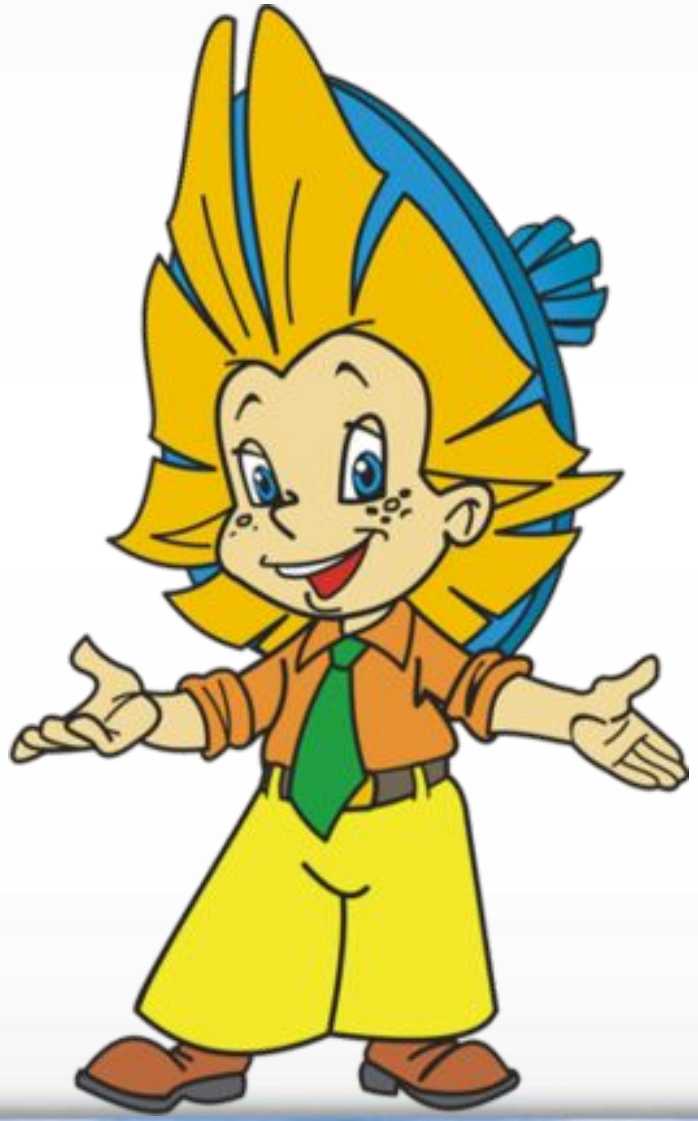

Не считай! Кого больше: девочек или мальчиков?

На сколько больше?

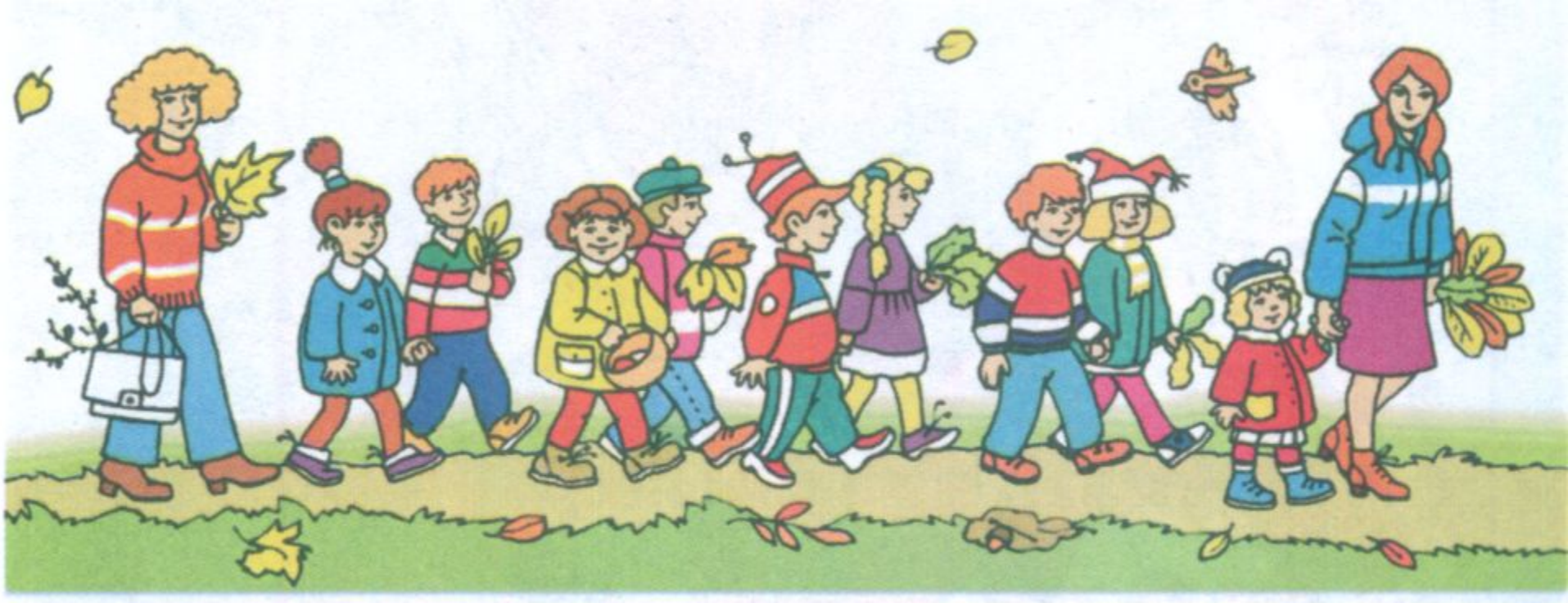

Каких листьев больше? Меньше? На сколько?

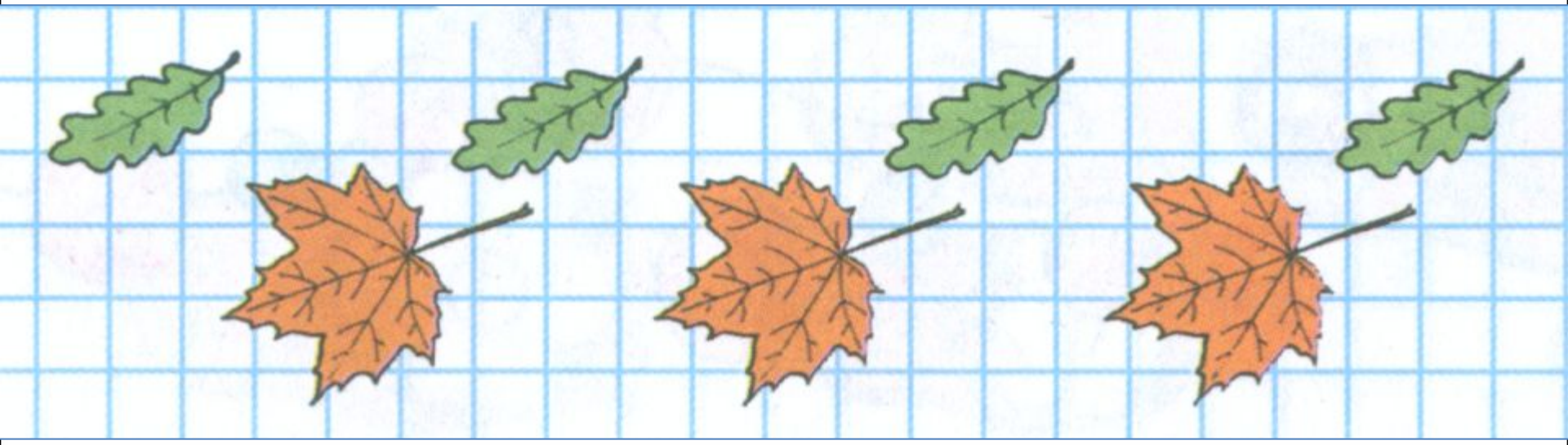

Каких кубиков больше? Меньше? На сколько?

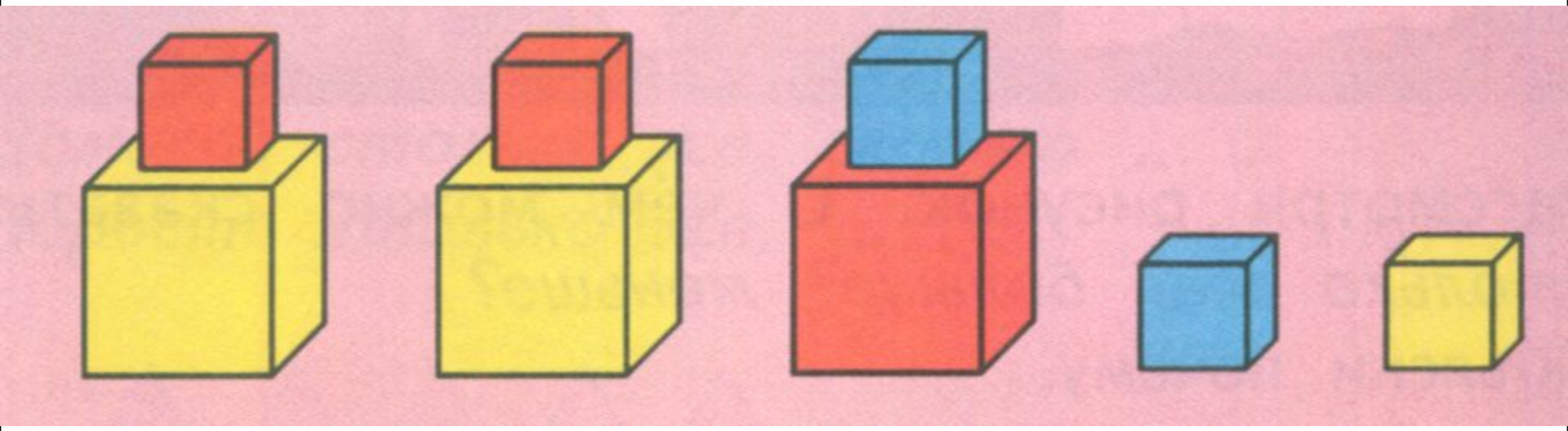

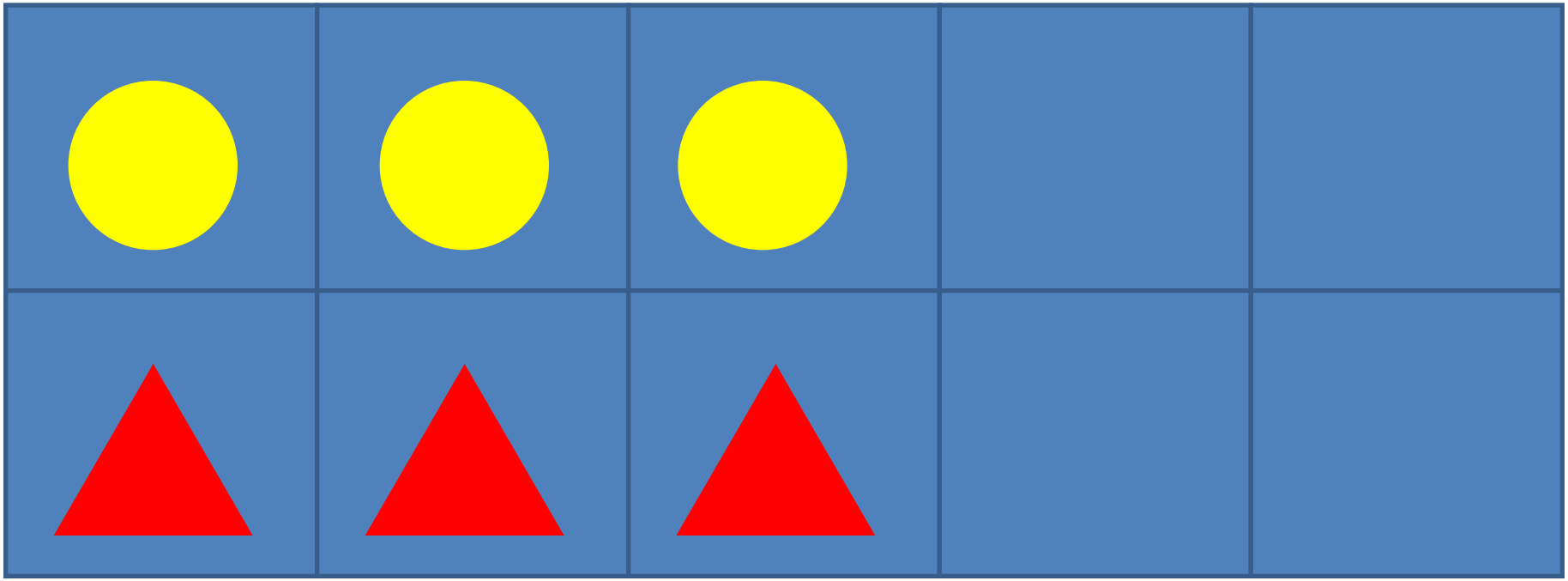

- Что нужно сделать, чтобы кругов и треугольников стало поровну?

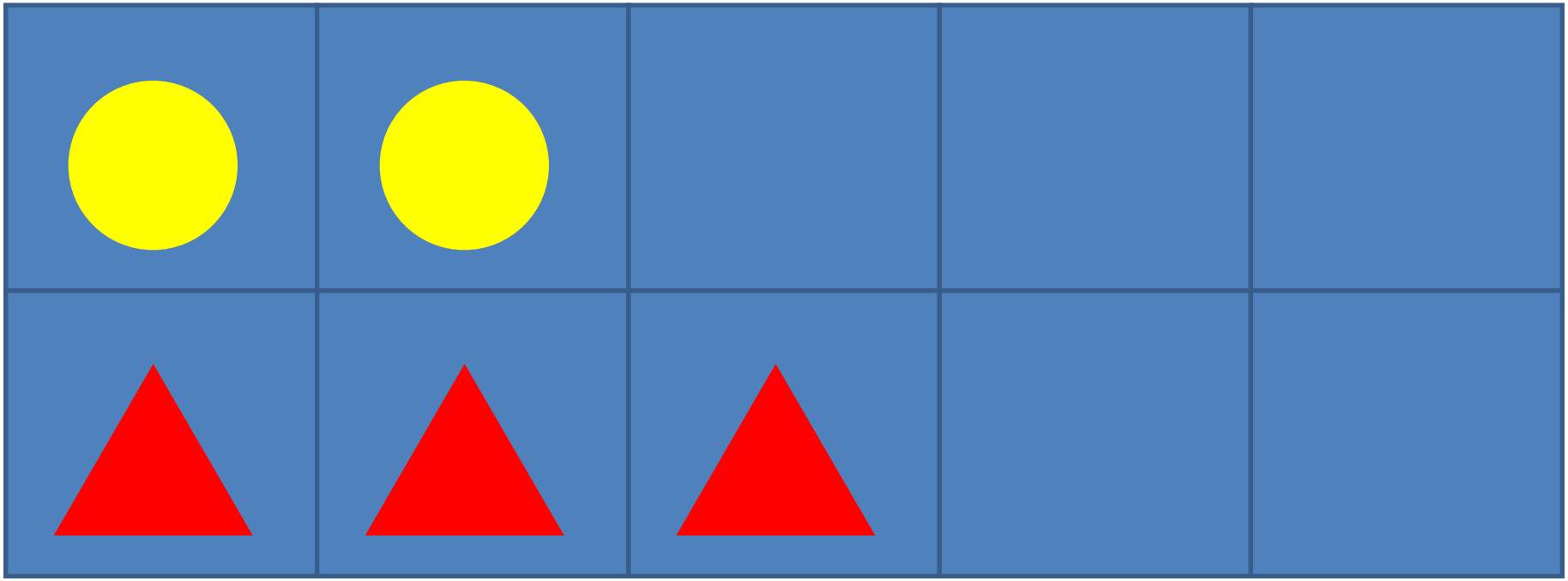

- Что нужно сделать, чтобы кругов и треугольников стало поровну?

Физминутка для глаз

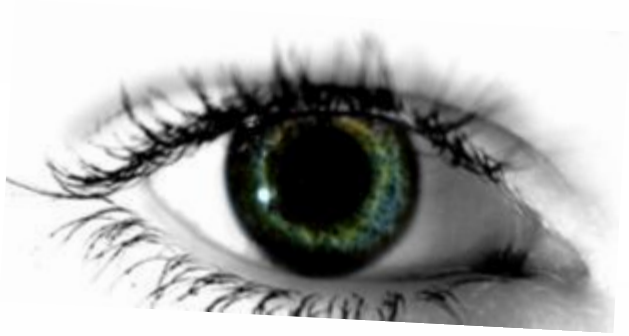

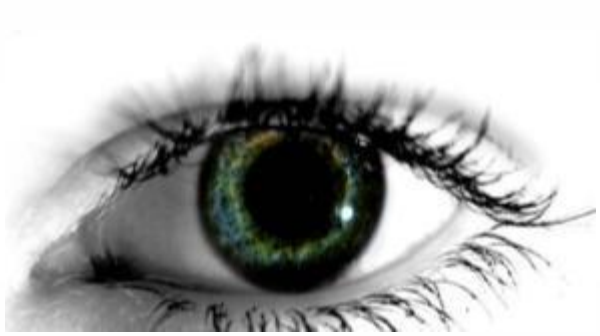

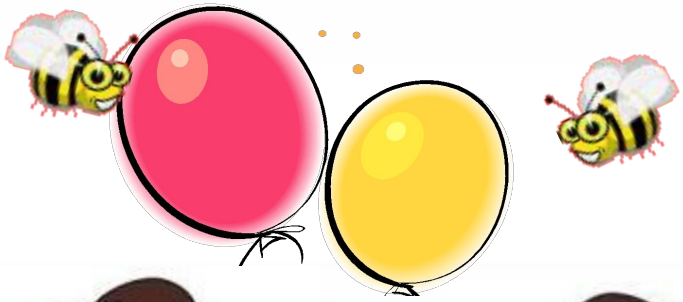

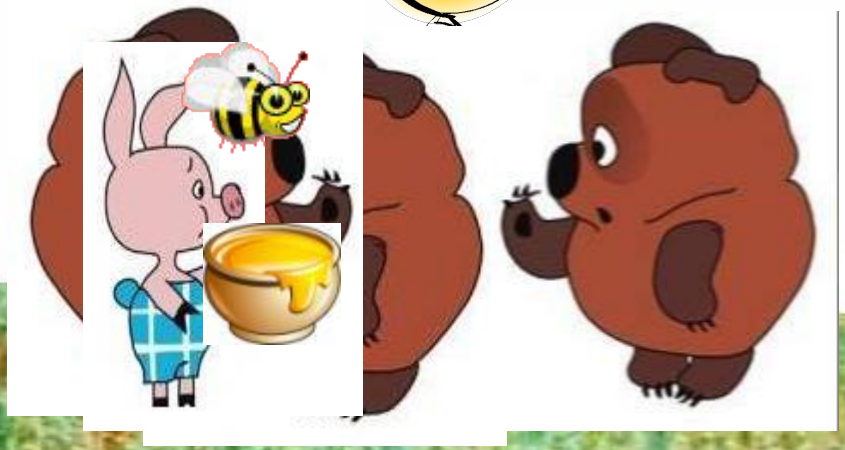

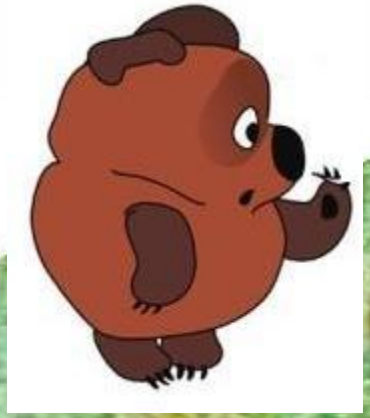

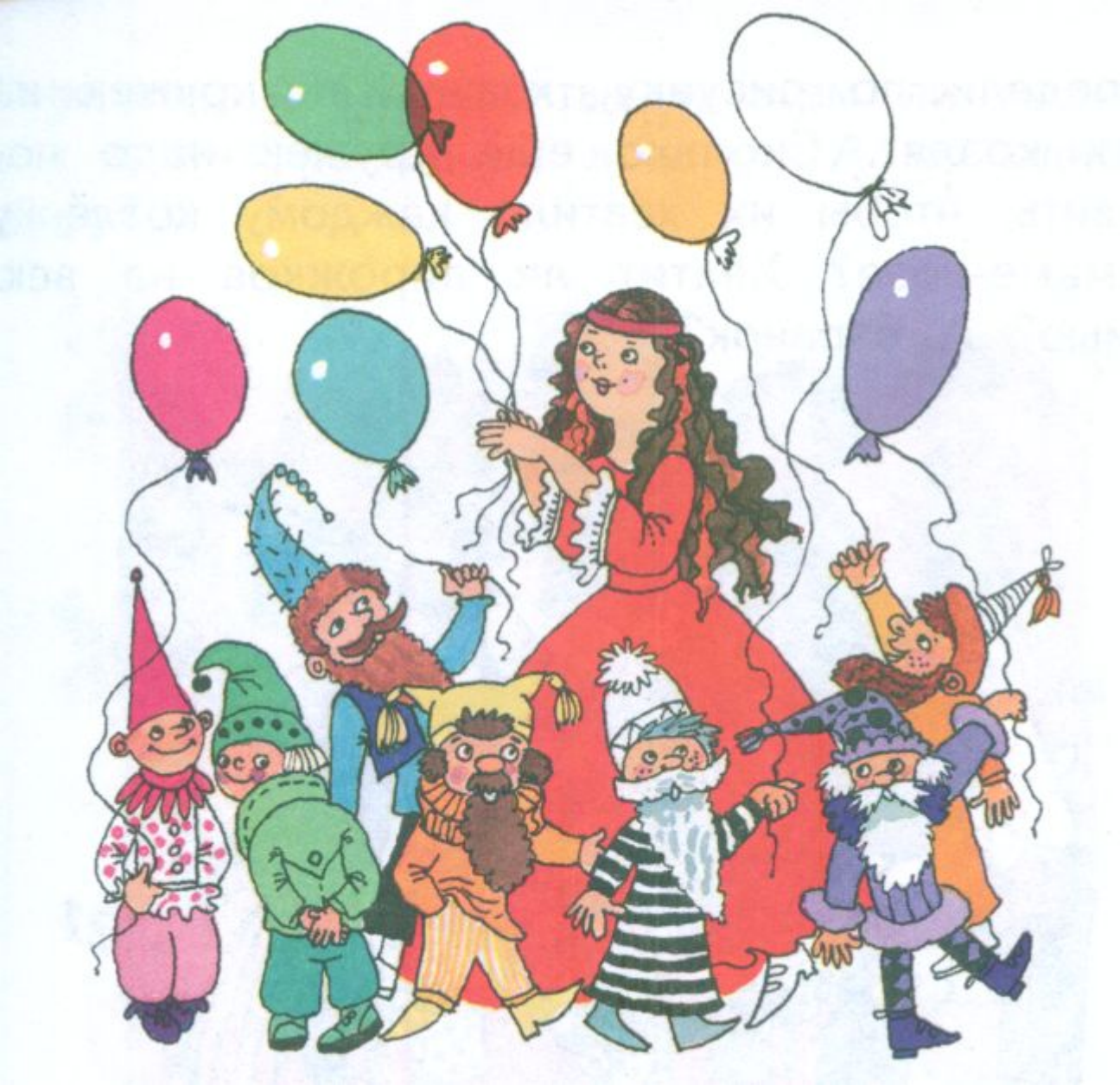

Сравни!

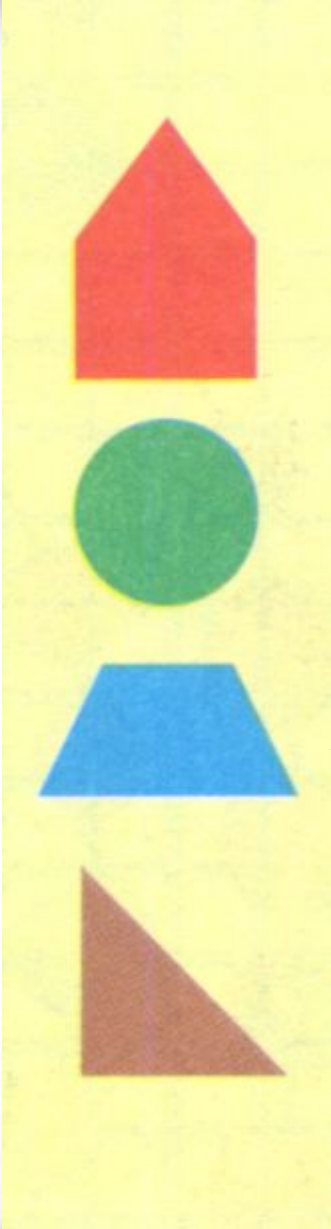

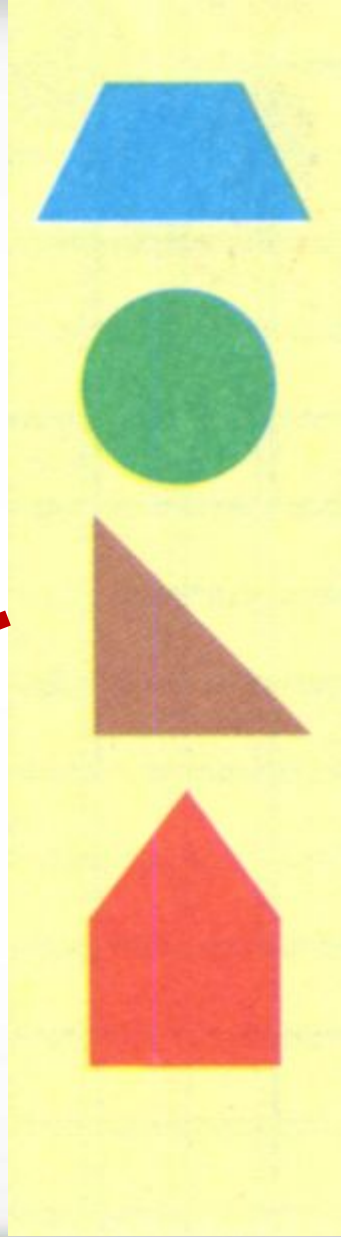

На утреннюю прогулку 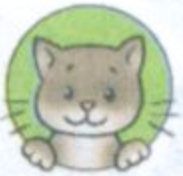 вышла раньше, чем 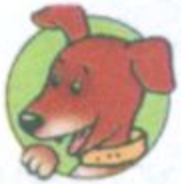 , но позже, чем 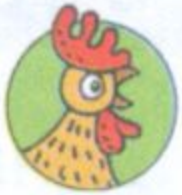 . Кто вышел на прогулку первым? вторым?

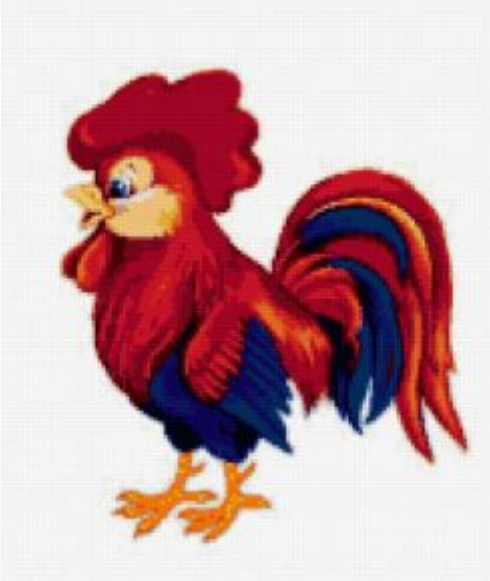

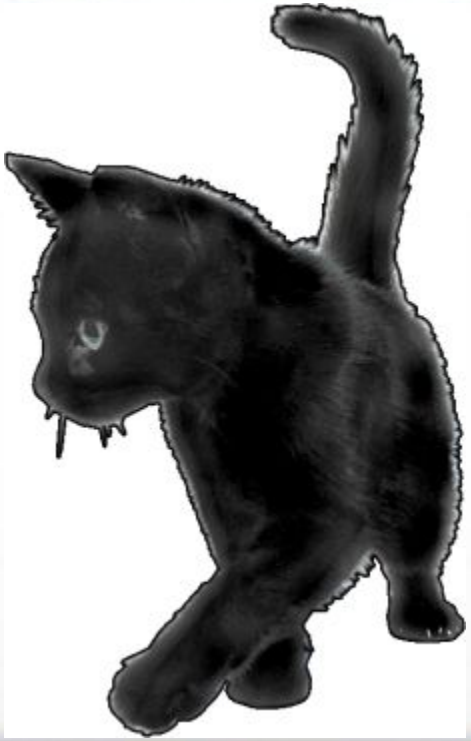

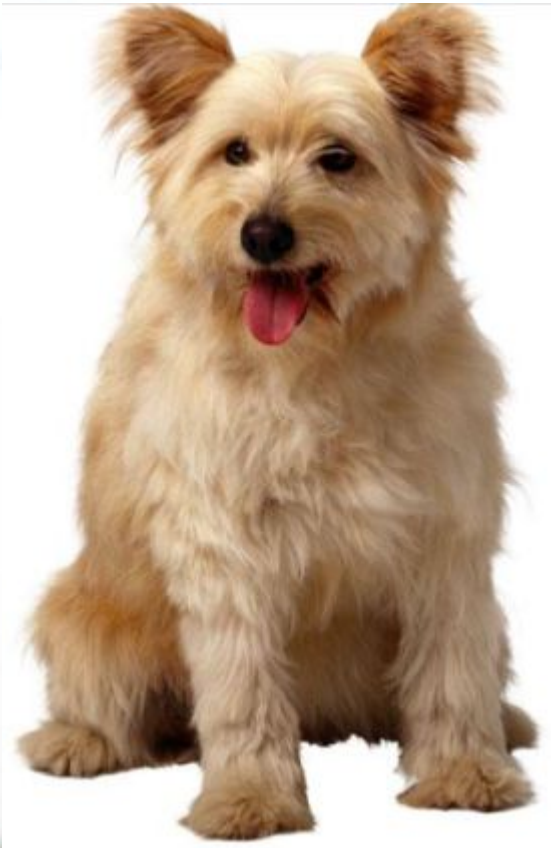

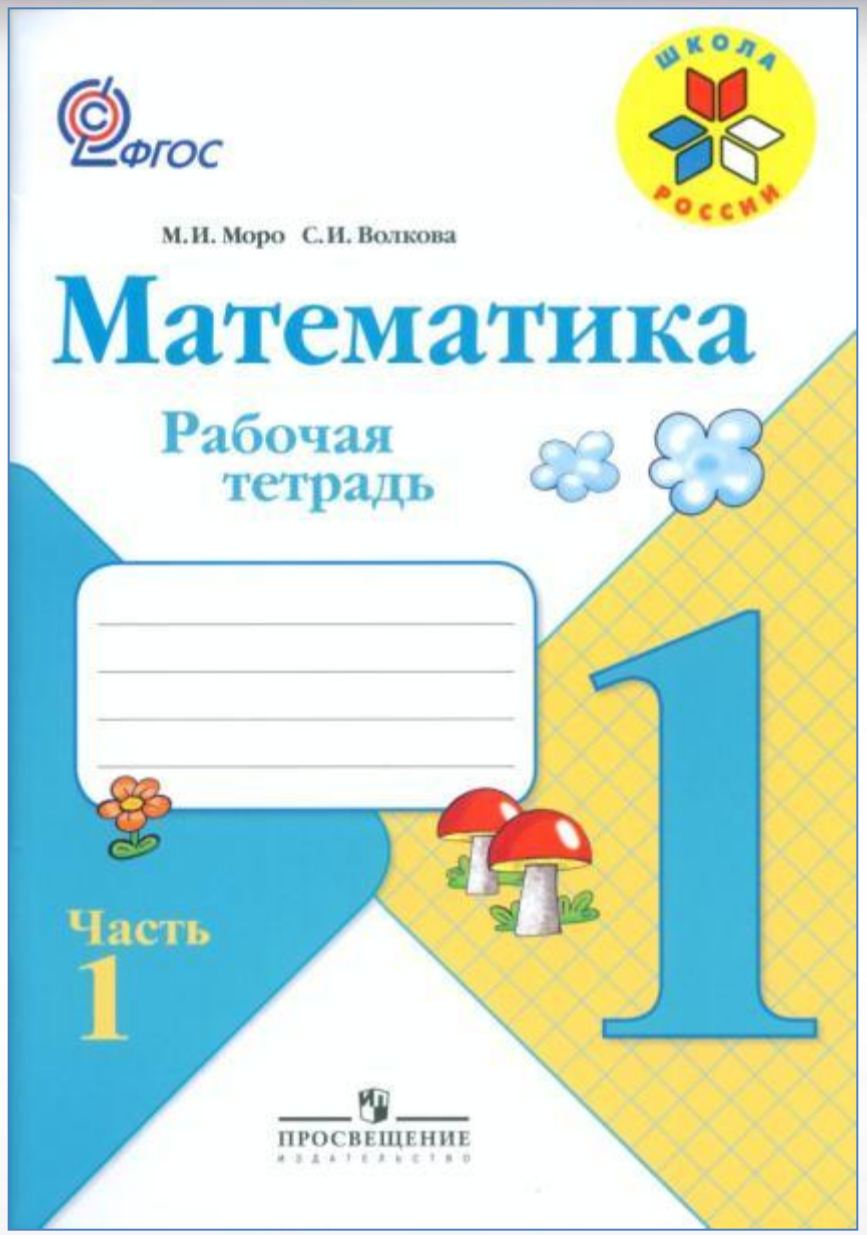
ФГОС
ШКОЛА РОССИИ
М.И. Моро С.И. Волкова
Математика
Рабочая тетрадь
1
Часть 1
ПРОСВЕЩЕНИЕ
ИЗДАТЕЛЬСТВО

Стр. 7

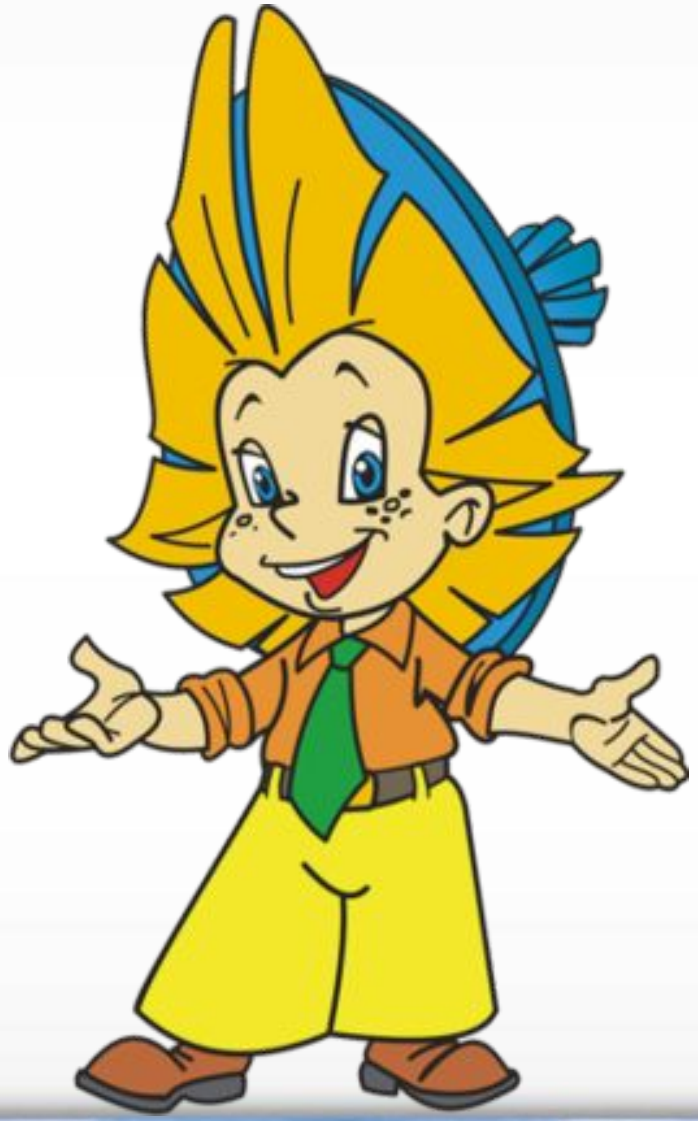

На сколько больше? На сколько меньше?

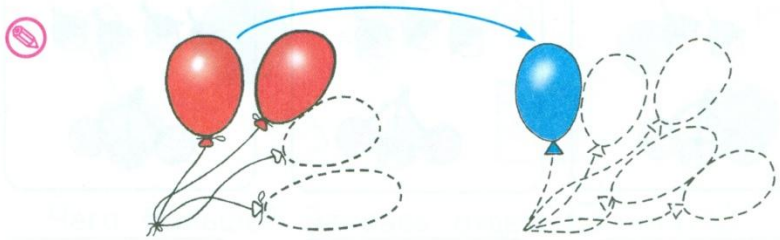

- Обведи и раскрась шарики парами: красный — синий, красный — синий.

Каких шариков больше и на сколько?

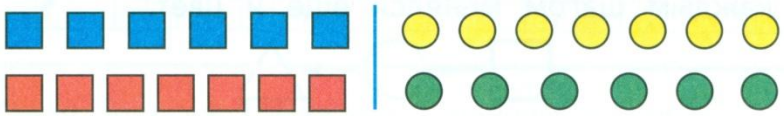

- Каких квадратов больше: синих или красных? Закрась ответ: □ .
Покажи на рисунке, на сколько больше.

Каких кругов меньше: жёлтых или зелёных? Закрась ответ: ○ .

- Продолжи рисунок: сначала измени только цвет фигуры, а затем цвет и размер.

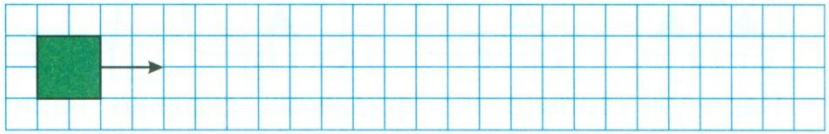

- Обведи крестики и нарисуй столько же.

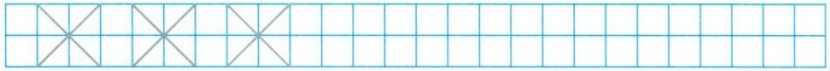

На сколько больше? На сколько меньше?

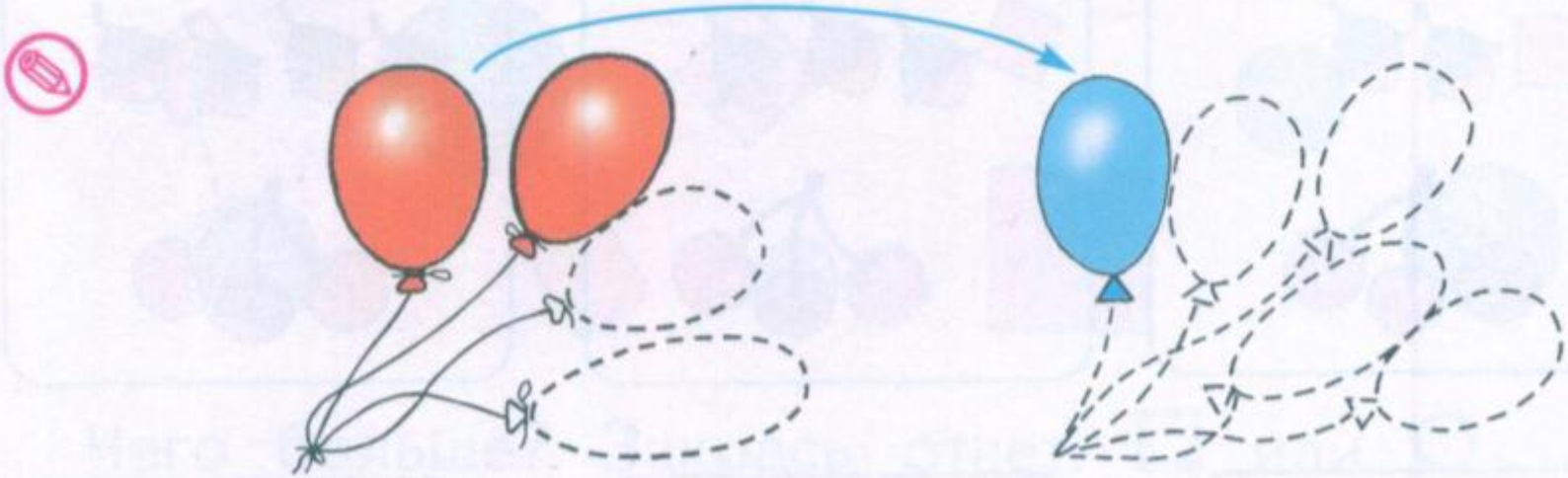

- Обведи и раскрась шарики парами: красный — синий, красный — синий.

Каких шариков больше и на сколько?

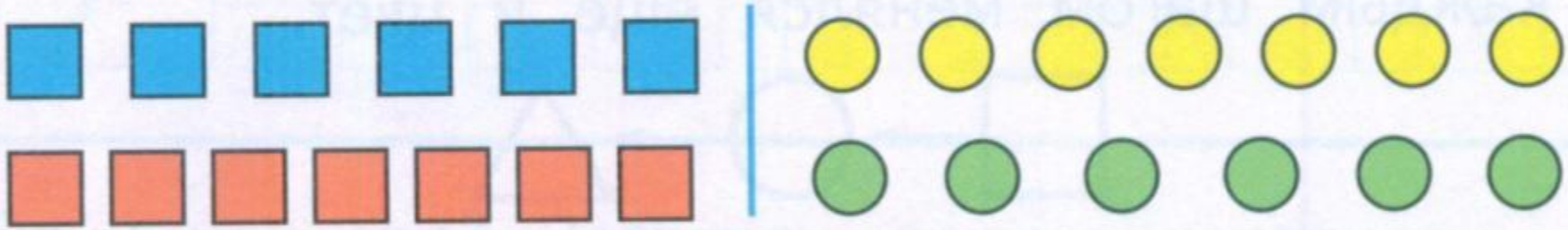

Каких квадратов больше: синих или красных?
Закрась ответ: .
Покажи на рисунке, на сколько больше.

Каких кругов меньше: жёлтых или зелёных?
Закрась ответ: .