Параллельные прямые

урок математики 6 кл.

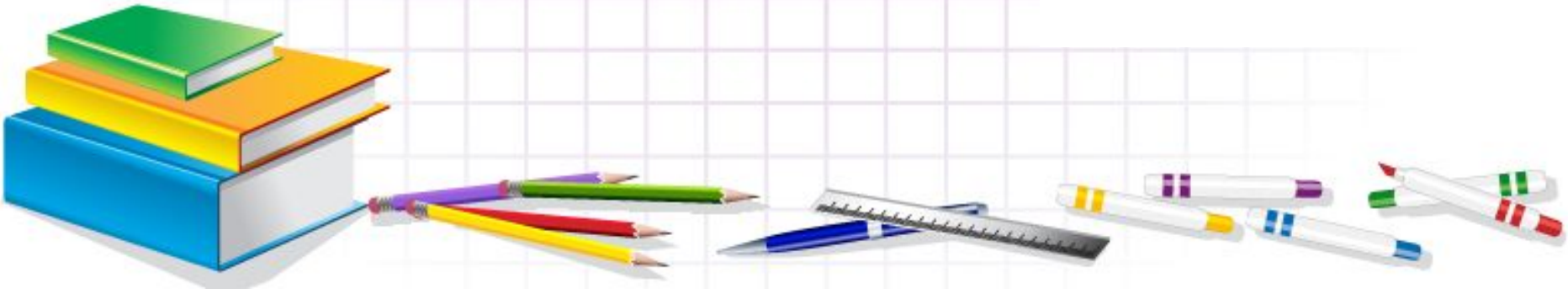

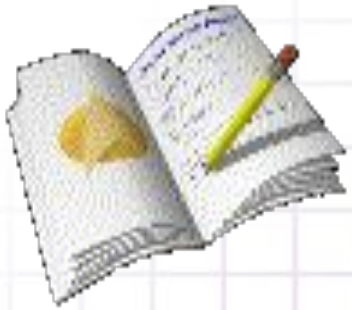

Тема:
Параллельные прямые

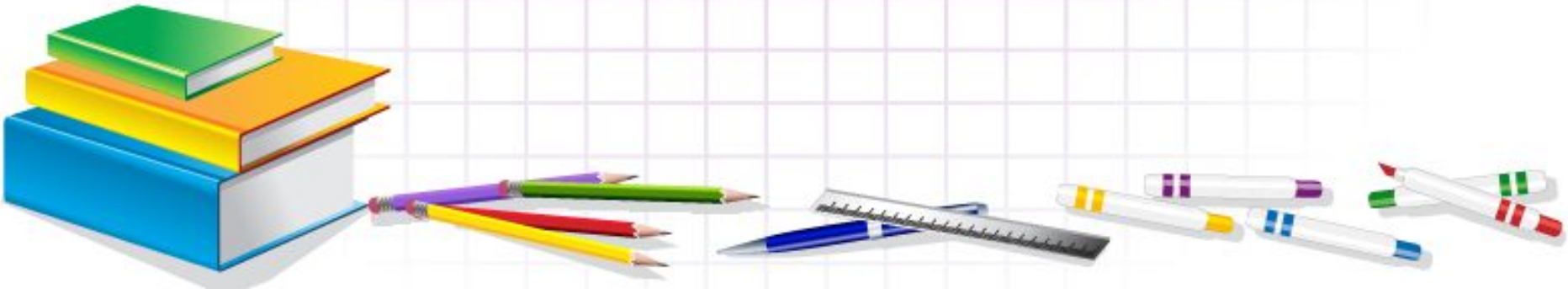

определение

- Две непересекающиеся прямые на плоскости называются параллельными прямыми

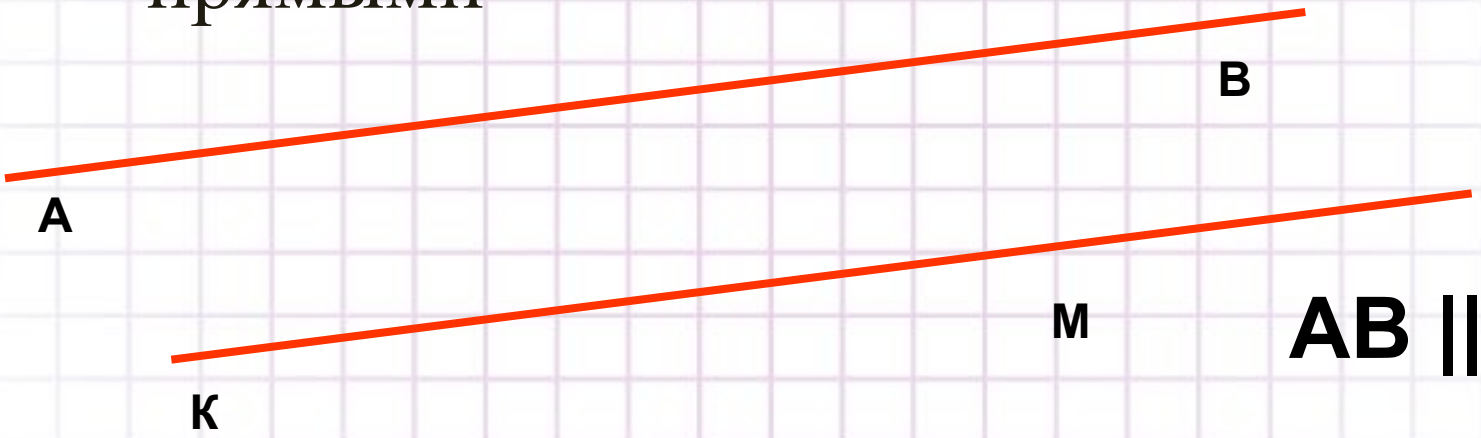

AB || KM

KM || AB

«||»

Параллельные отрезки, лучи

- Отрезки называются параллельными, если они лежат на параллельных прямых

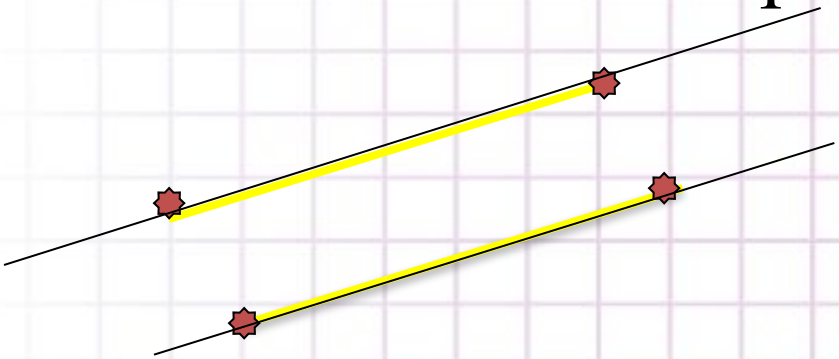

- Лучи называются параллельными, если они лежат на параллельных прямых

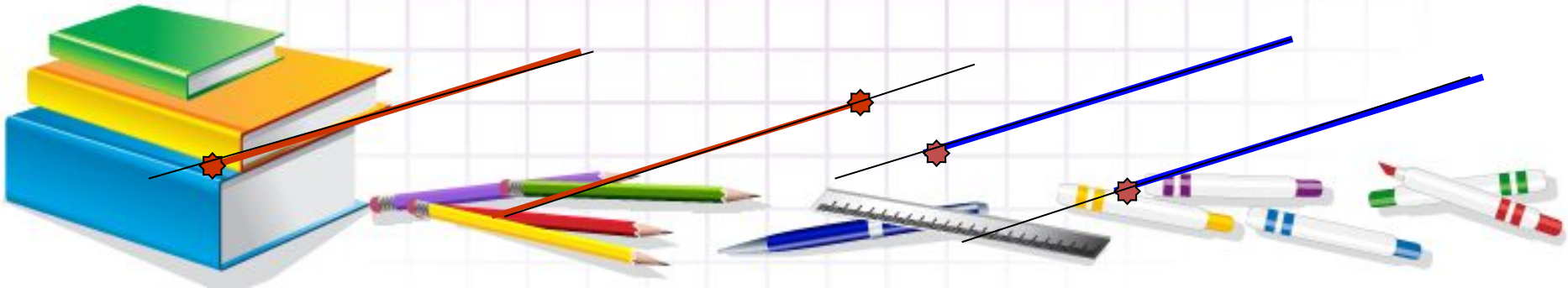

Параллельные отрезки вокруг нас

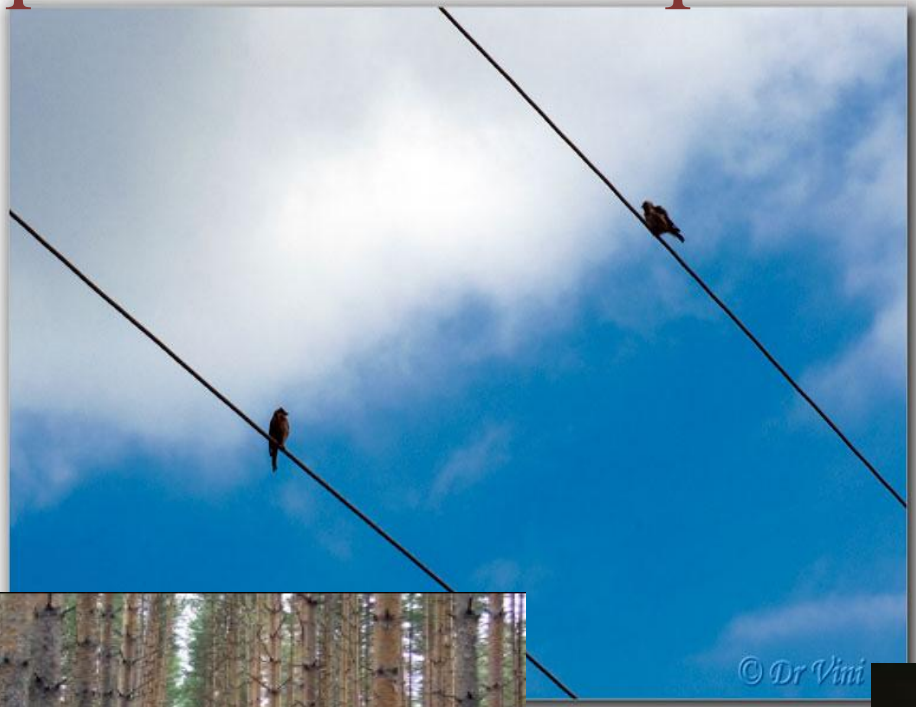

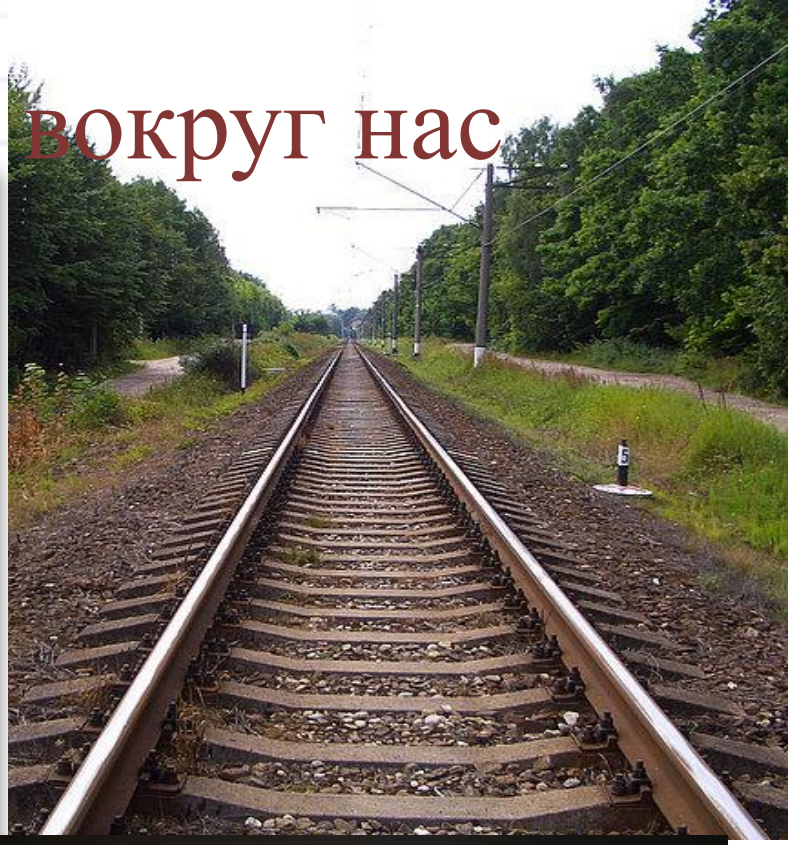

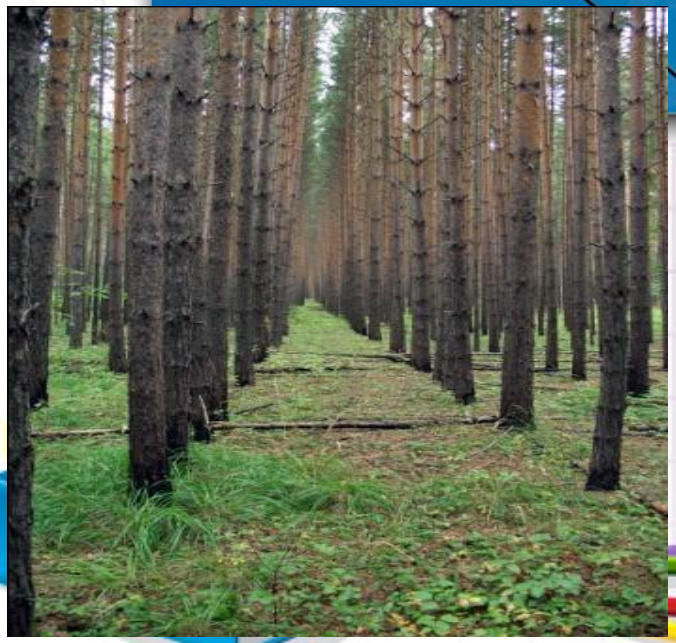

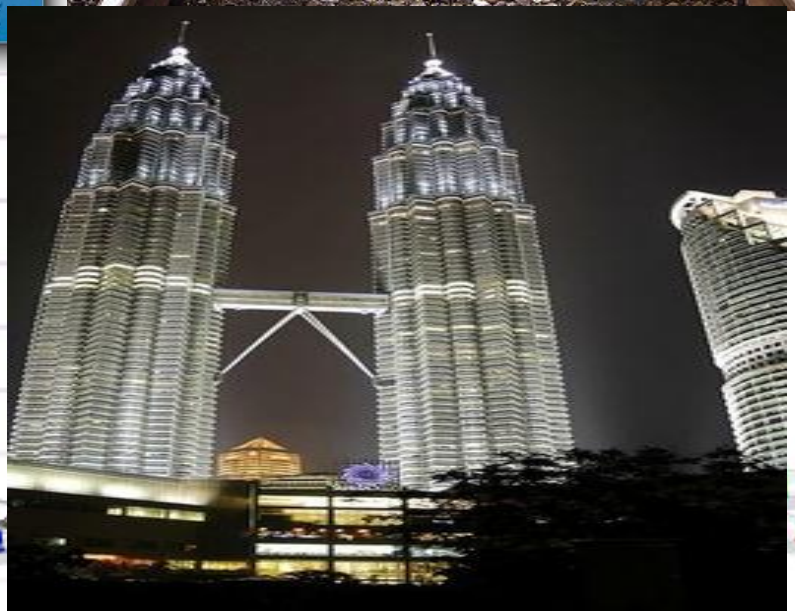

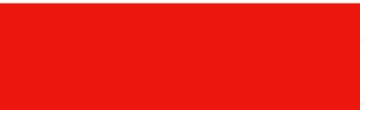

Польша

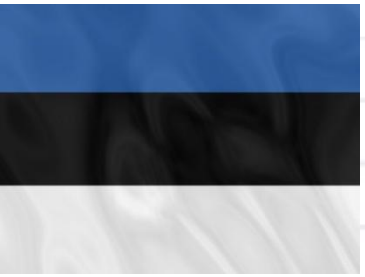

Эстония

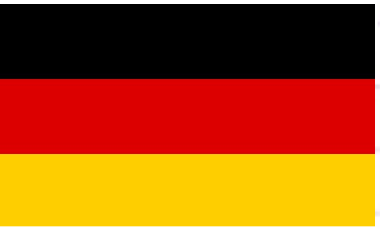

Германия

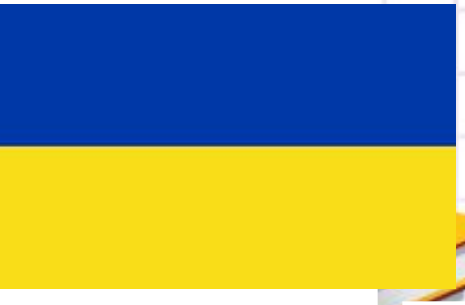

Украина

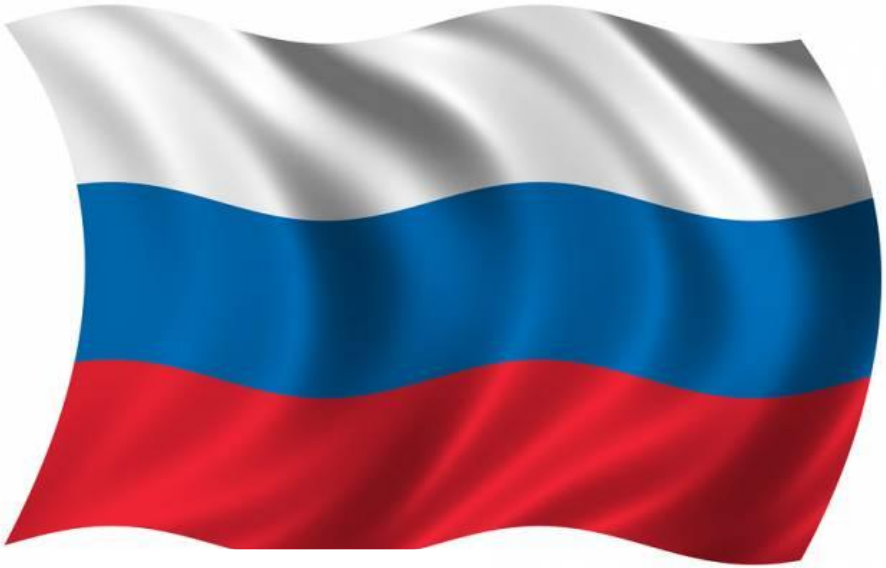

Российская Федерация

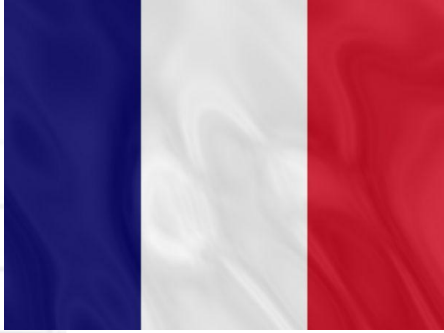

Франция

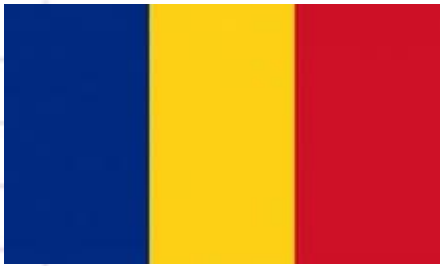

Румыния

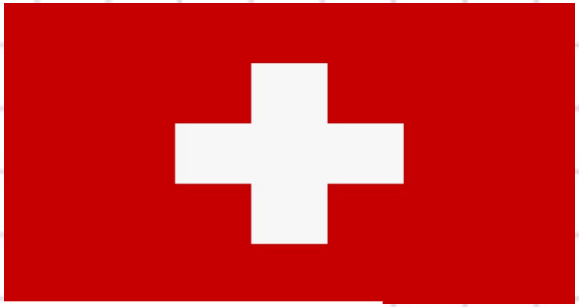

Швейцария

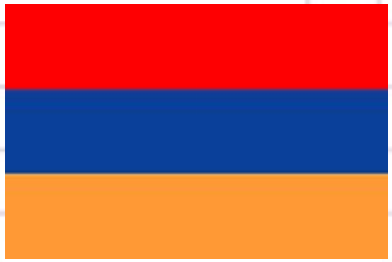

Армения

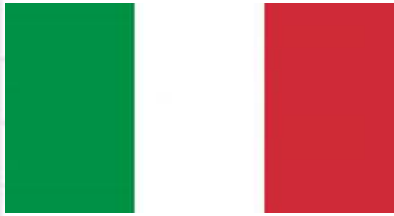

Италия

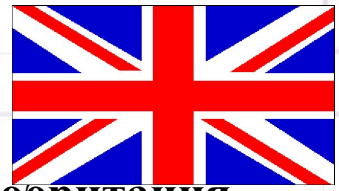

Великобритания

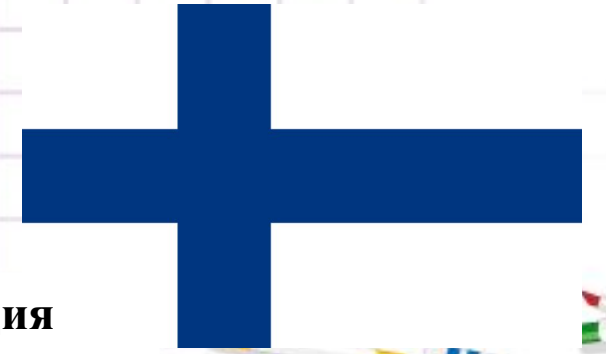

Финляндия

Цель занятия

- Научиться определять параллельность прямых
- Научиться строить параллельные прямые

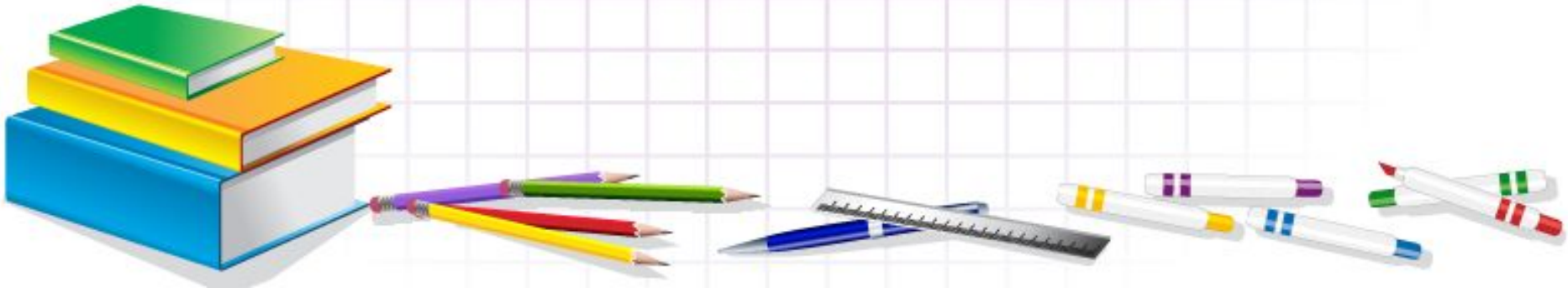

Прямоугольник и квадрат

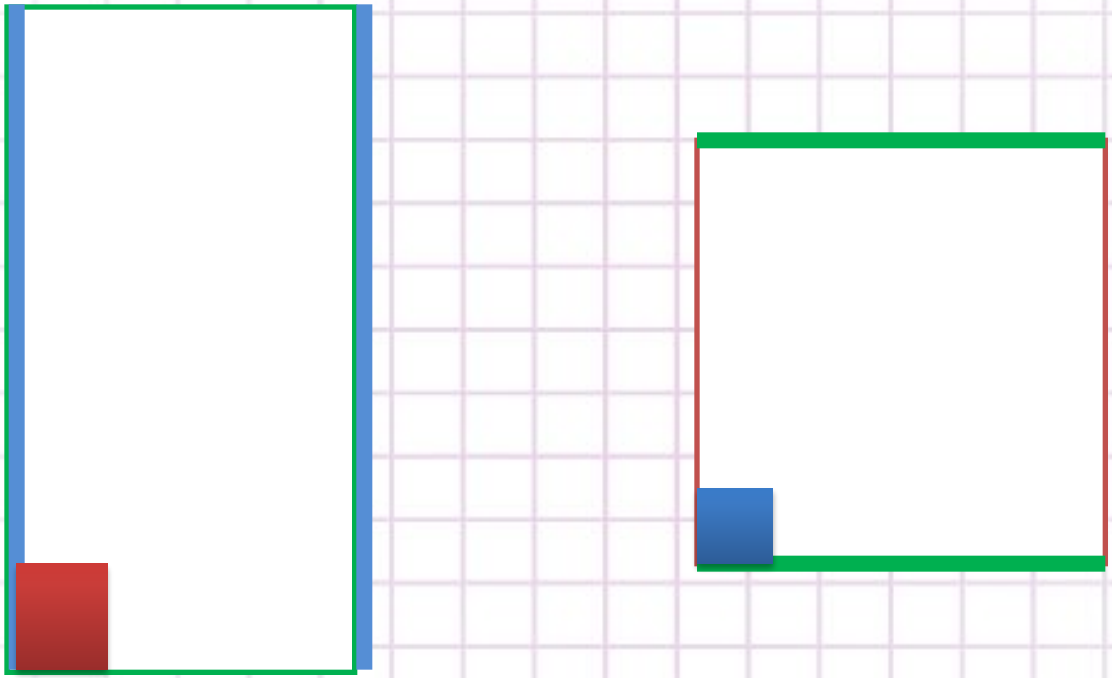

Запомните!

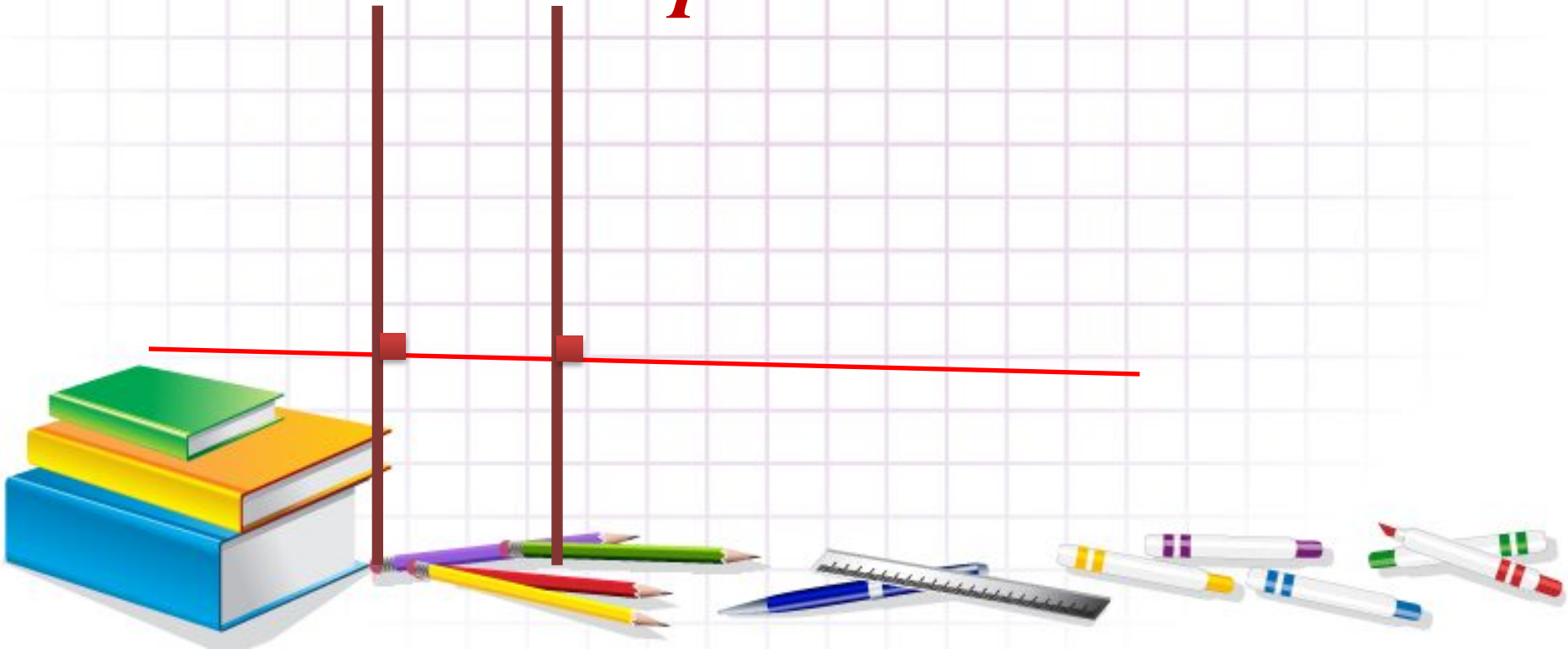

- ***Если две прямые в плоскости перпендикулярны третьей, то они параллельны***

Как же построить прямую параллельную данной через данную точку?

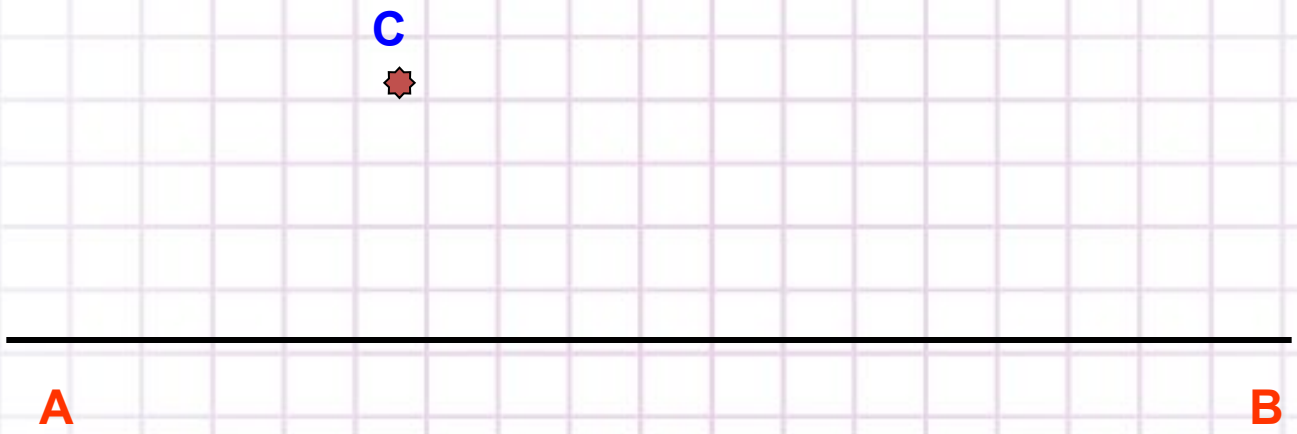

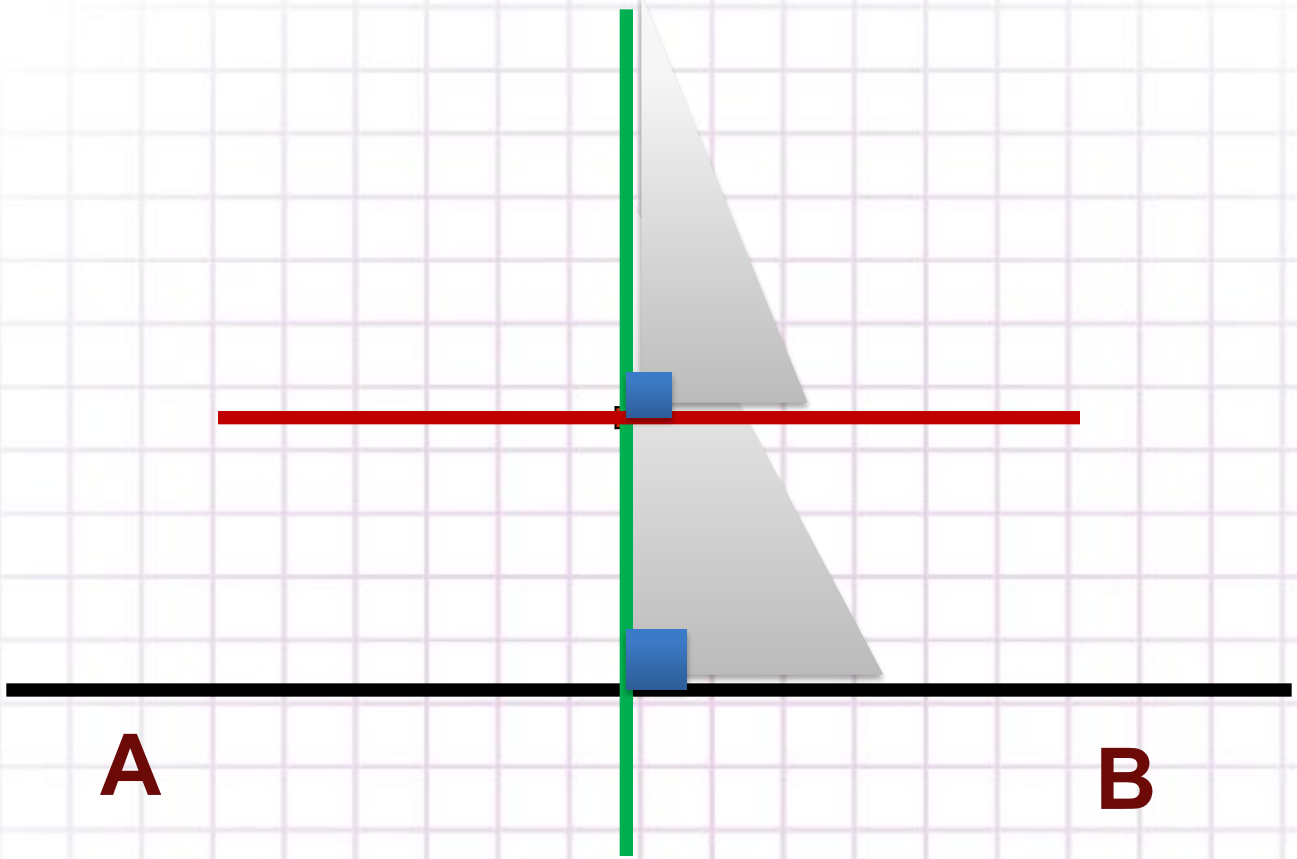
A
B

Разминка для глаз

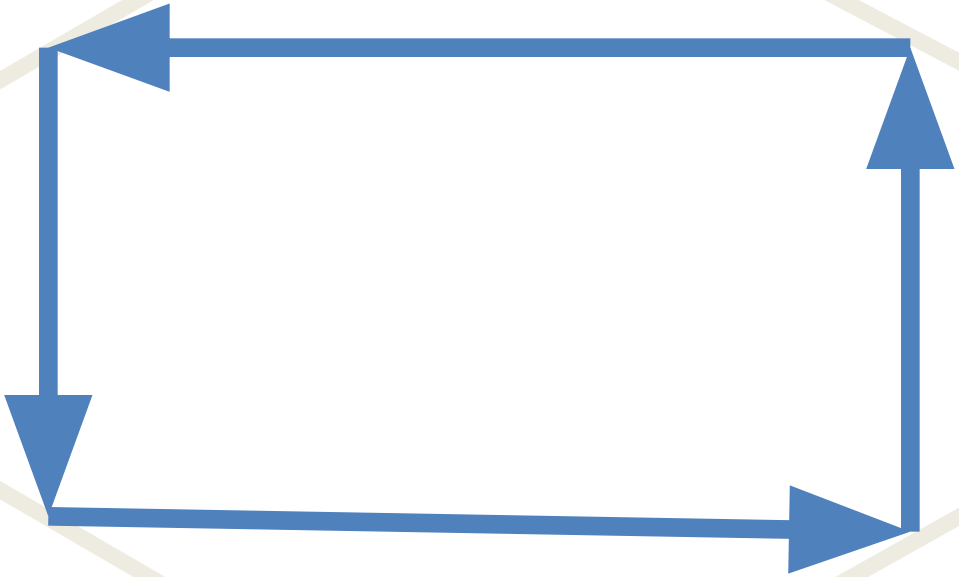

№1281.

- Запишите результаты с помощью символа «||».

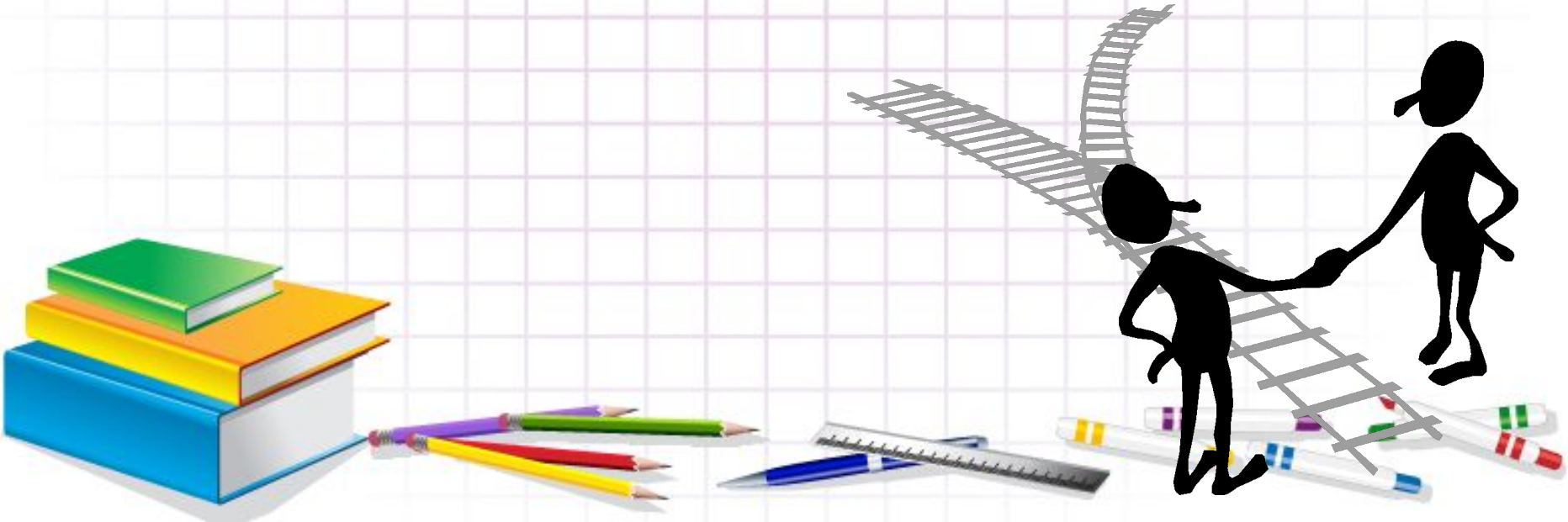

- Выполните в тетради практические задания №1285, 1286.

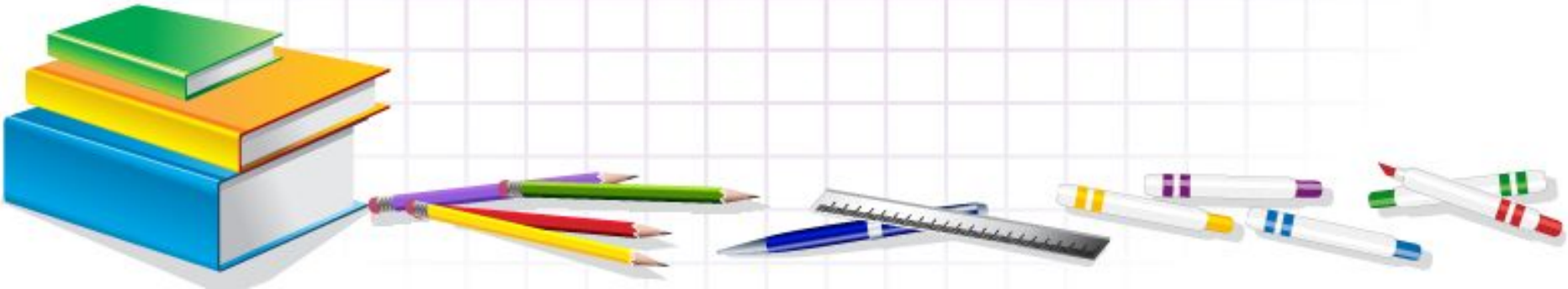

Домашнее задание

- **п. 45,**

знать ответы на вопросы

- **№128**

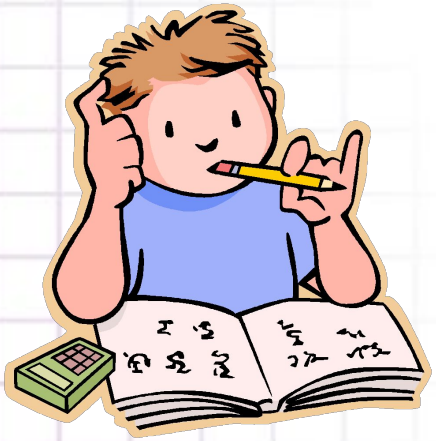

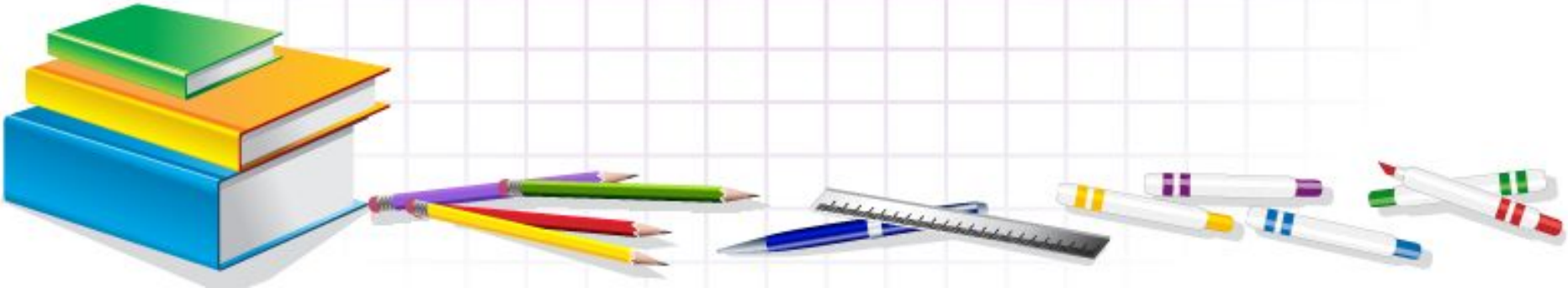

0, 1289.

Чтобы узнать какой страны этот флаг, ответь на вопросы теста и выпиши по порядку буквы правильных ответов

Тест

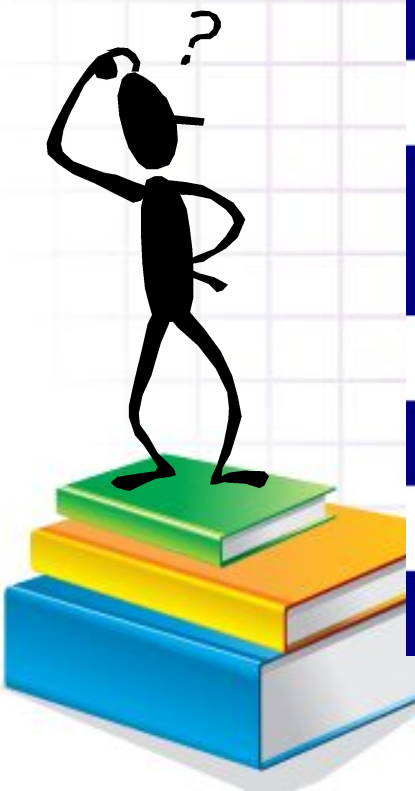

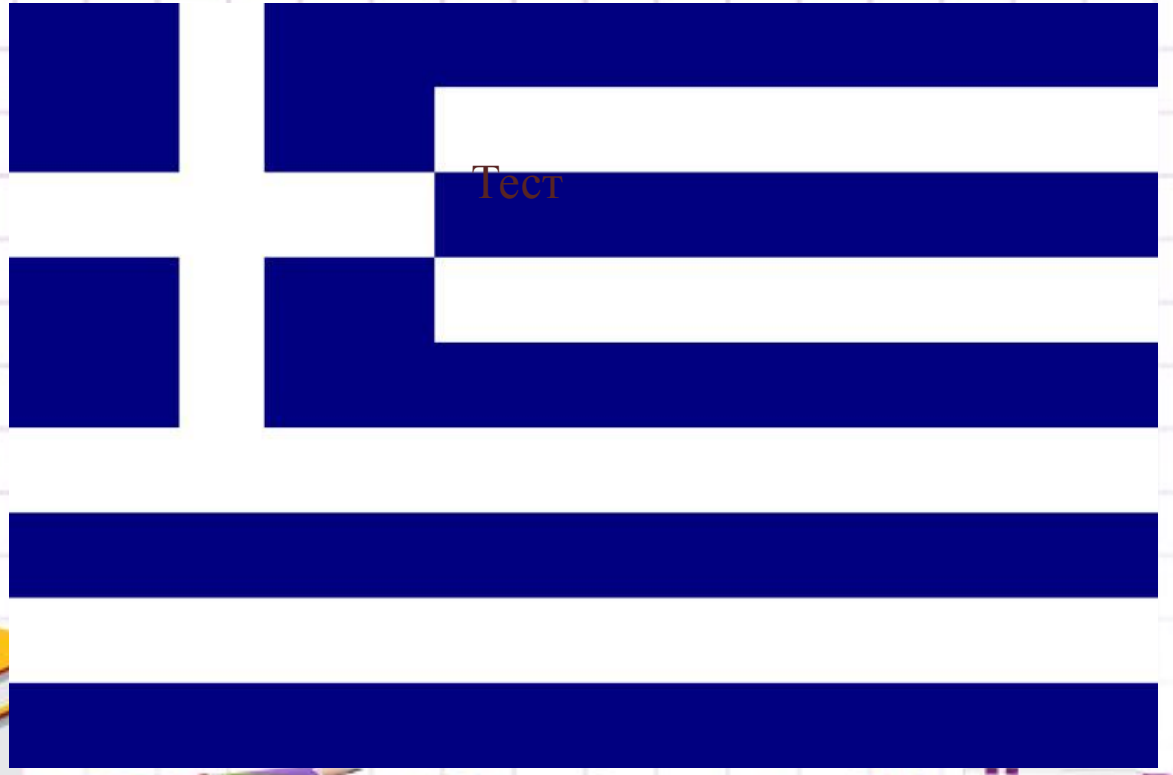

В заданиях 1 – 3 ответьте на вопрос : «Верно ли утверждение?»

1. Перпендикулярные прямые образуют при пересечении прямые углы.

С. Нет **Г. Да**

2.

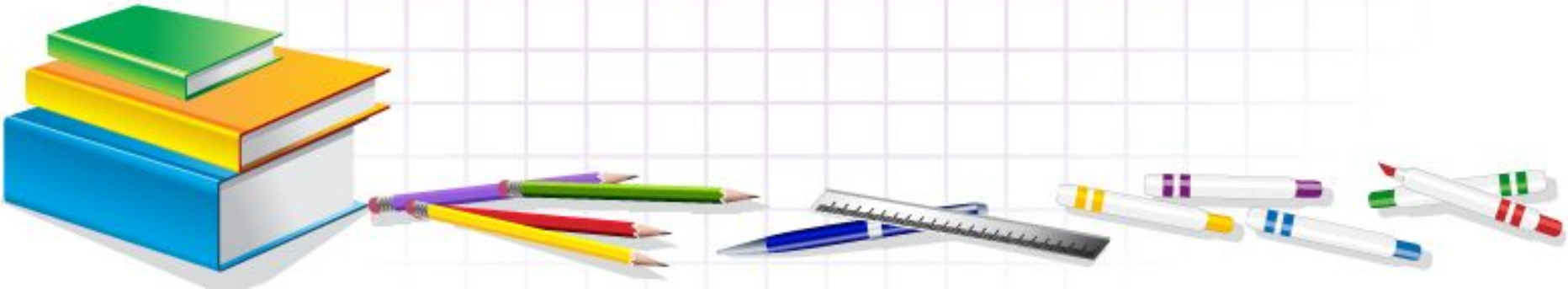

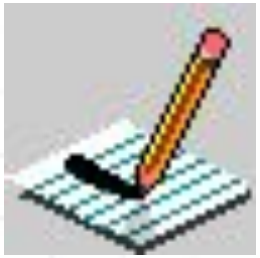

Две прямые, перпендикулярные одной и той же прямой, могут пересечься не более чем в одной точке

Р. Нет **П. Да**

3. Отрезки, лежащие на параллельных прямых не пересекаются.

И. Нет **Е. Да**

4.

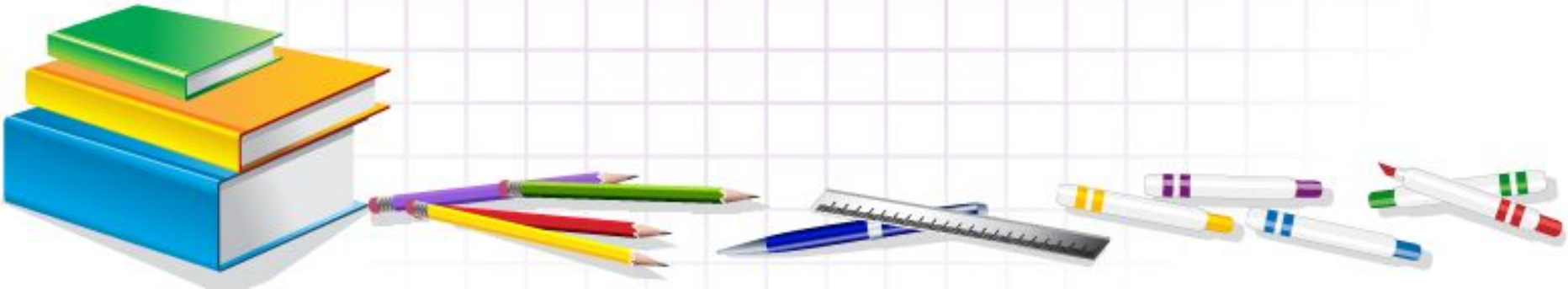

Укажите верный результат переноса слагаемых в уравнении -8x +7 = 3x – 4.

Щ. -8x-3x=-4+7 **Ц. -8x-3x=-7-4**

5. Решите уравнение -8x +7 = 3x – 4.

Найдите верный ответ.

И. 1 **Е. -1**

6. Упростите выражение **-12x+43+7x-31.**

И запишите верный ответ:

Я. -5x+12 **Ю.-5x+74**

Какое слово получилось?

Итог теста

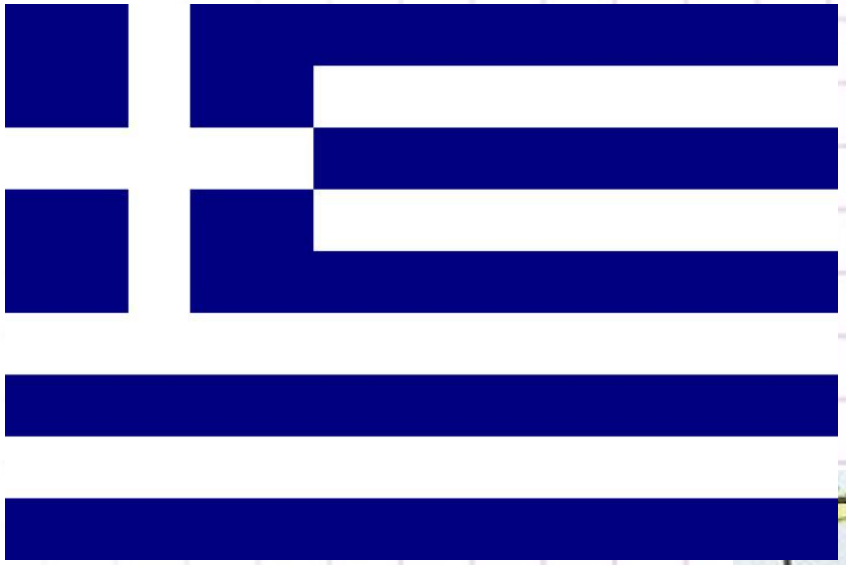

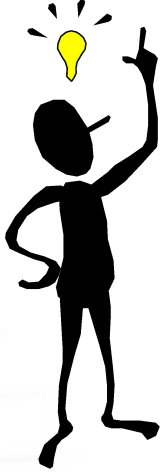

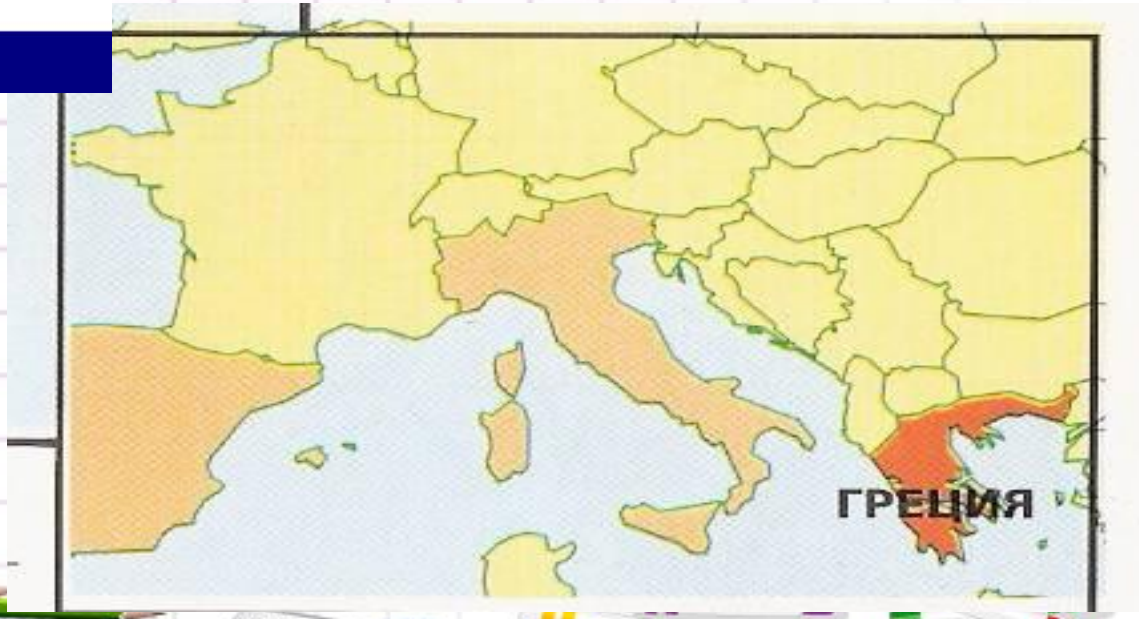

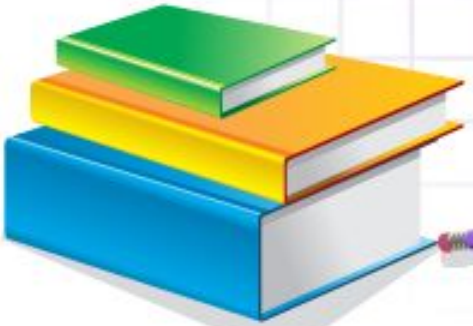

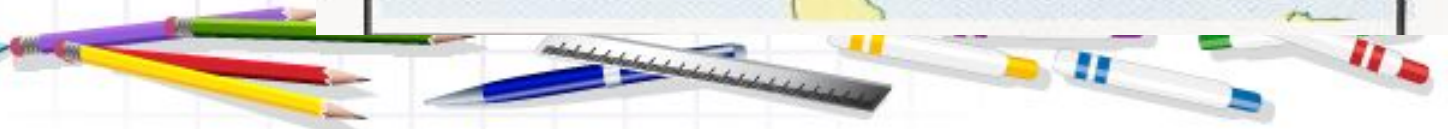

ЗНАЙТЕ И ПОМНИТЕ

МАТЕМАТИКА-ВАШ ДРУГ

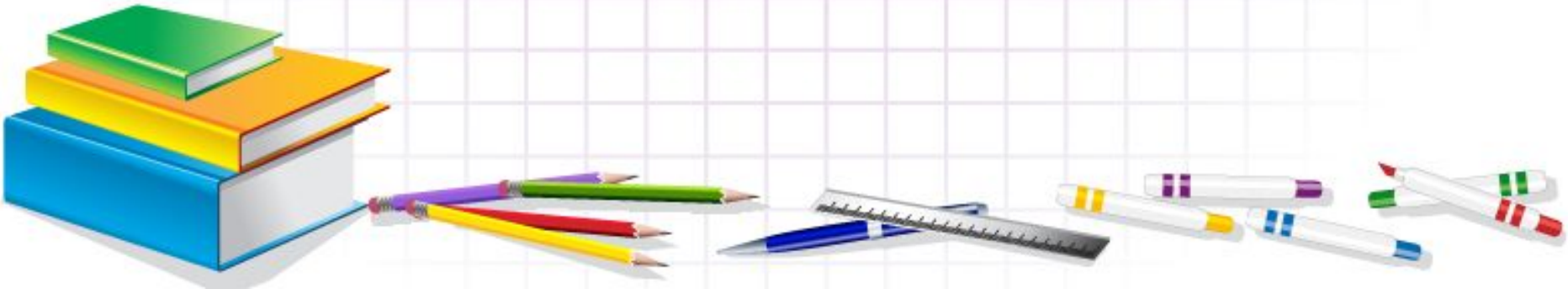