Проект математика

на тему: «Число і цифра 9»

“Математика. Навчальний зошит 1 клас” авт.
Скворцова С.О., Онопрієнко О.В.
(ст. 62- 69)

Виконала студентка 5 курсу
факультету початкової освіти
заочної форми навчання
Комарова Юлія

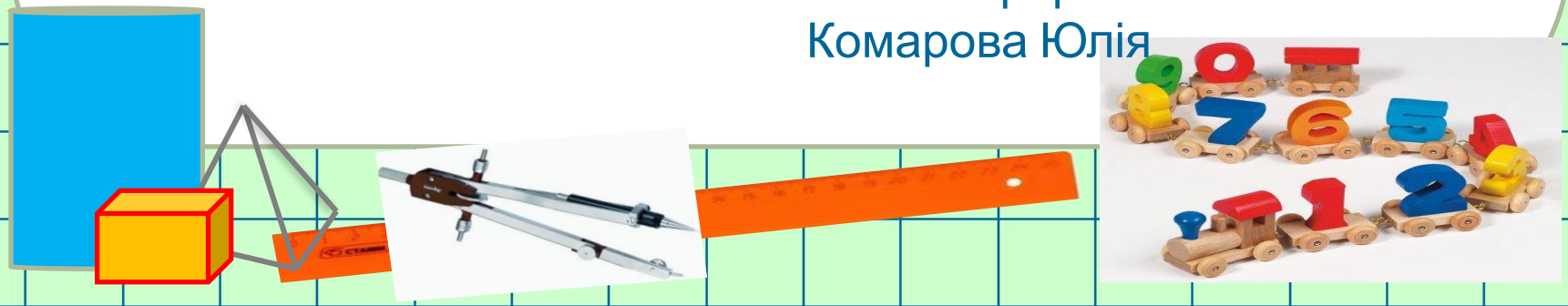

Виконай арифметичні дії за променем

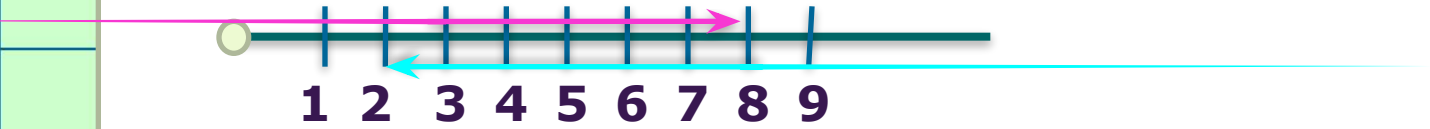

3 + 5 = 8

8 – 6 = 2

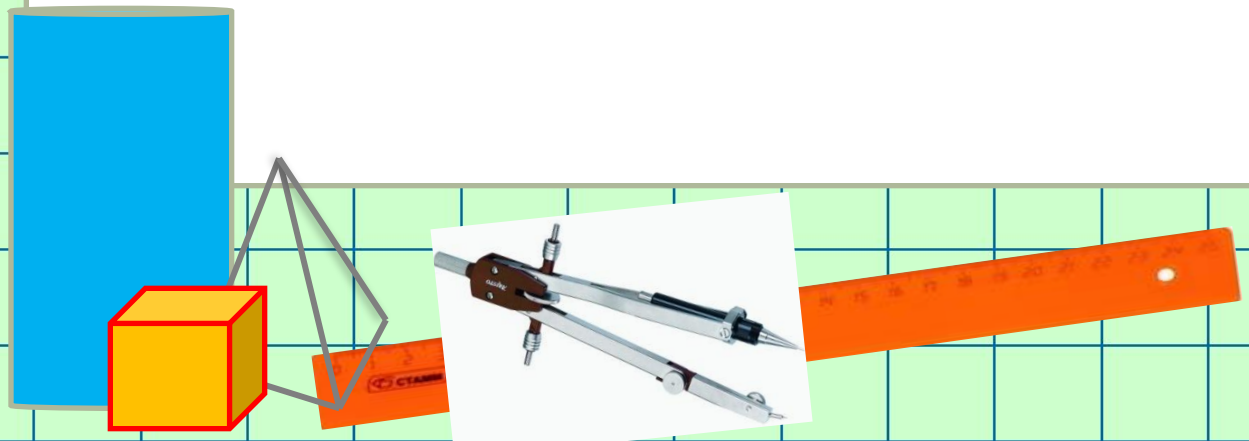

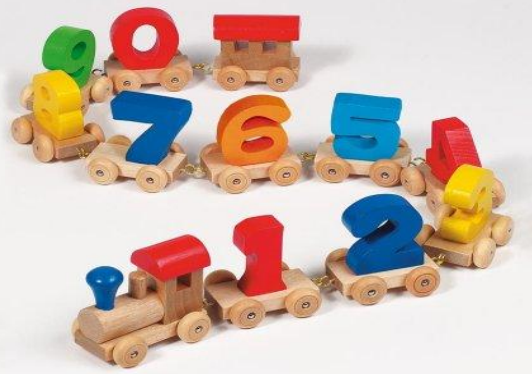

Розглянь кожен вираз і подумай, яке число отримаємо: наступне або попереднє. Запиши його в "віконце". Доповни рівність.

□	3	4	3 + 1 = 4
5	6	□	6 – 1 = 5
□	7	8	7 + 1 = 8
2	3	□	3 – 1 = 2
□	6	7	6 + 1 = 7

7	8	□	8 - 1 = 7
□	4	6	5 + 1 = 6
6	7	□	7 – 1 = 6
□	4	5	4 + 1 = 5
3	4	□	4 – 1 = 3

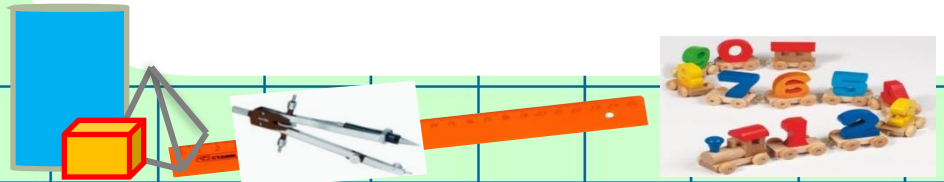

Що можна сказати про кількість трикутників, чотирикутників і кругів на малюнку?

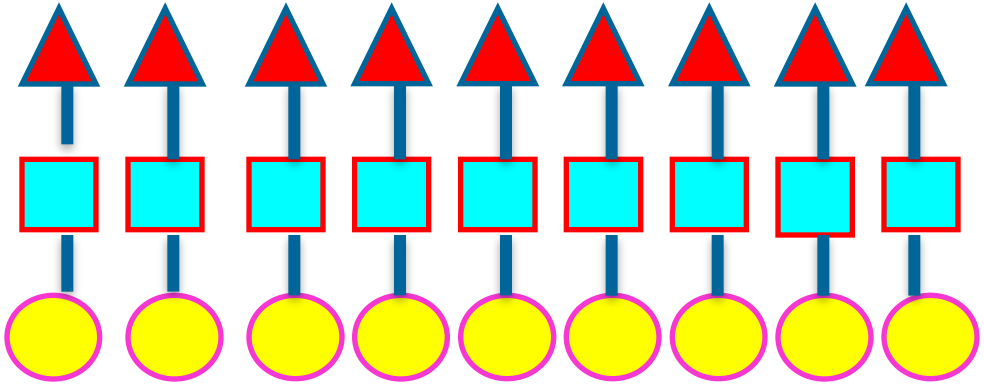

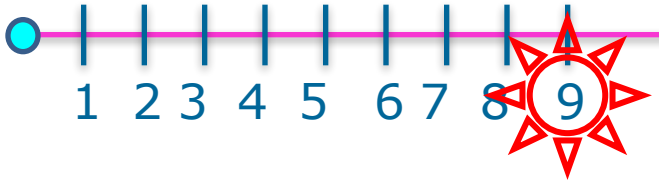

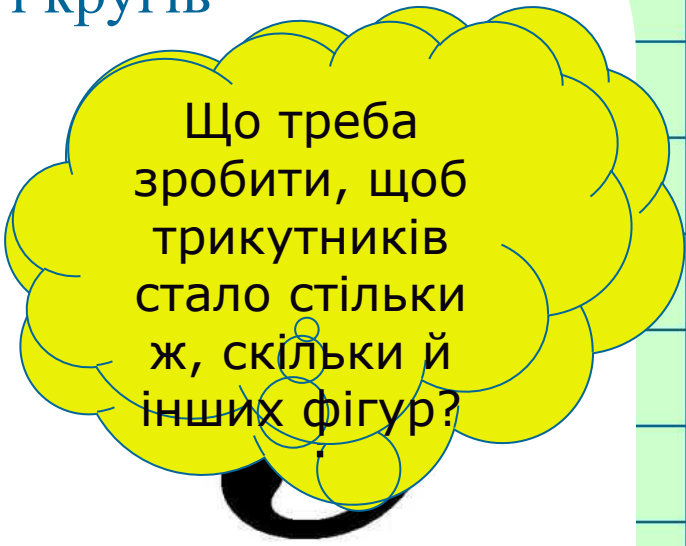

1 2 3 4 5 6 7 8 9

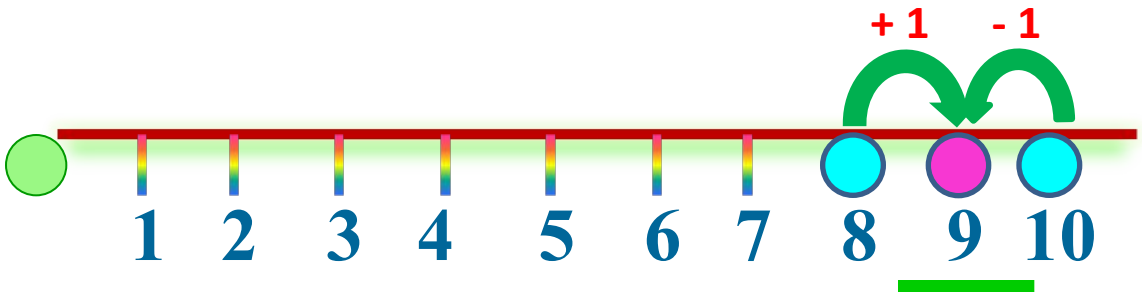

9 - це 8 і ще 1

9 - це 10 без 1

$9 = 8 + 1$

$9 = 10 - 1$

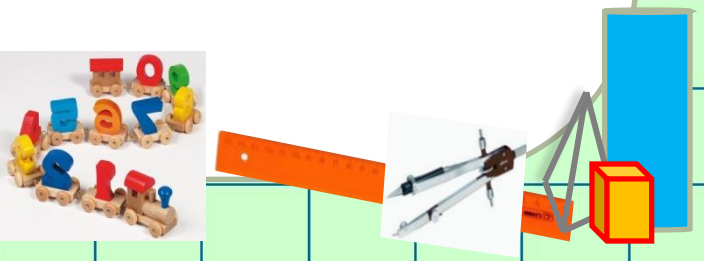

Навчись писати цифру 9.

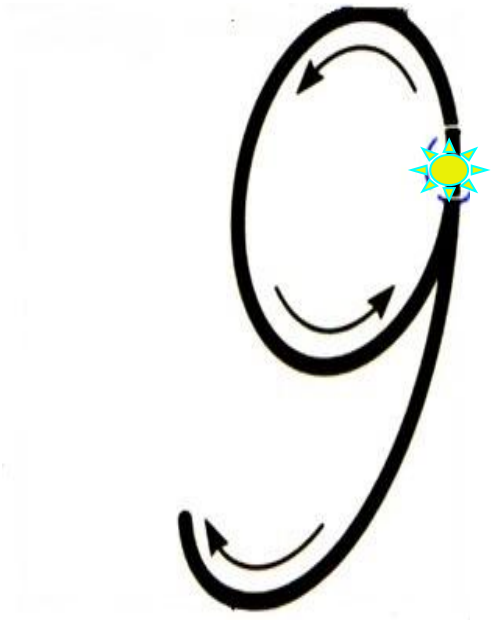

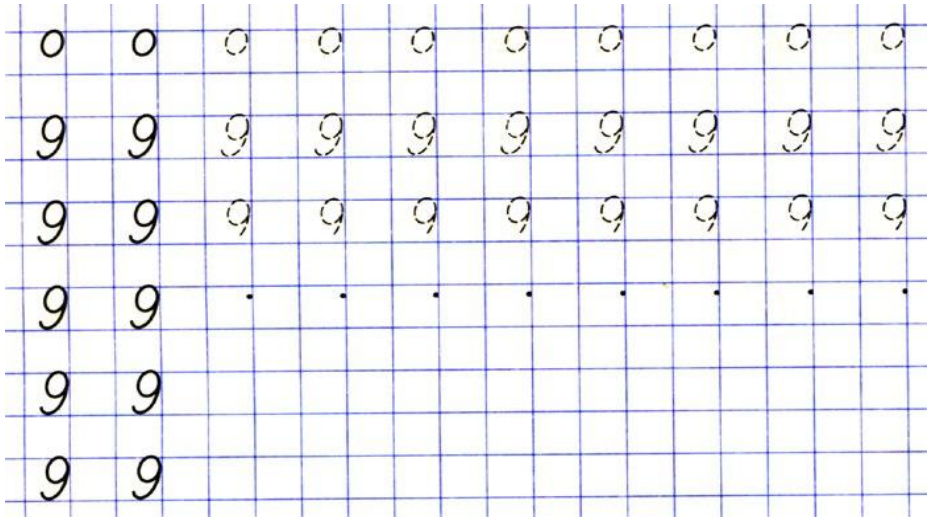

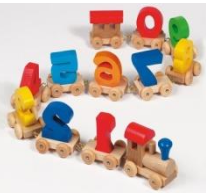

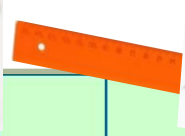

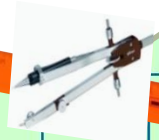

Допоможи папузі «зібрати» фрукти в кошики.

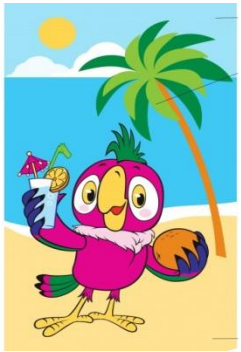

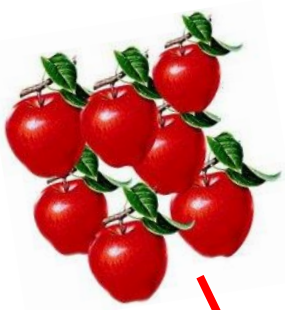

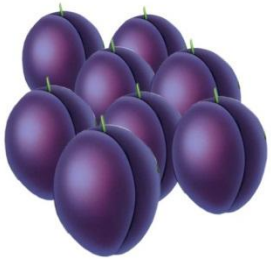

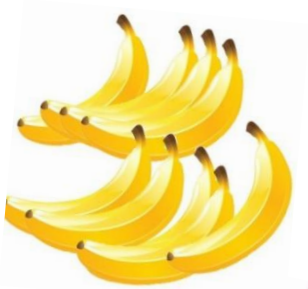

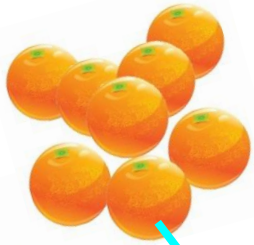

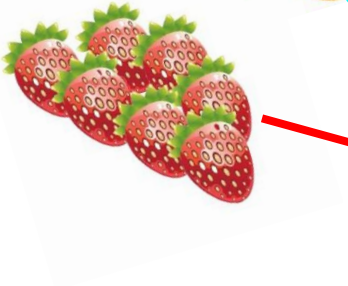

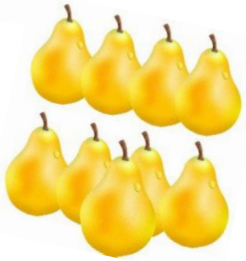

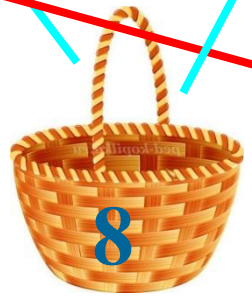

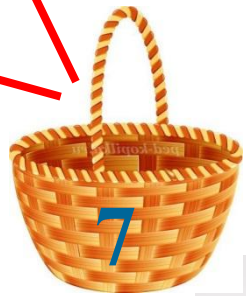

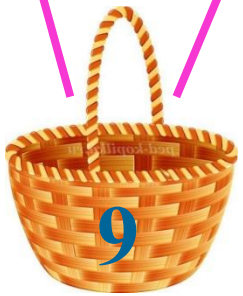

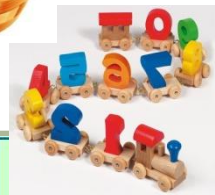

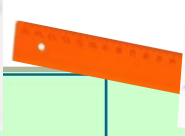

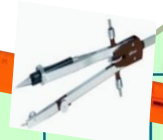

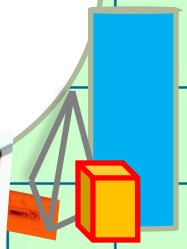

Добери схему та вираз до кожного малюнка

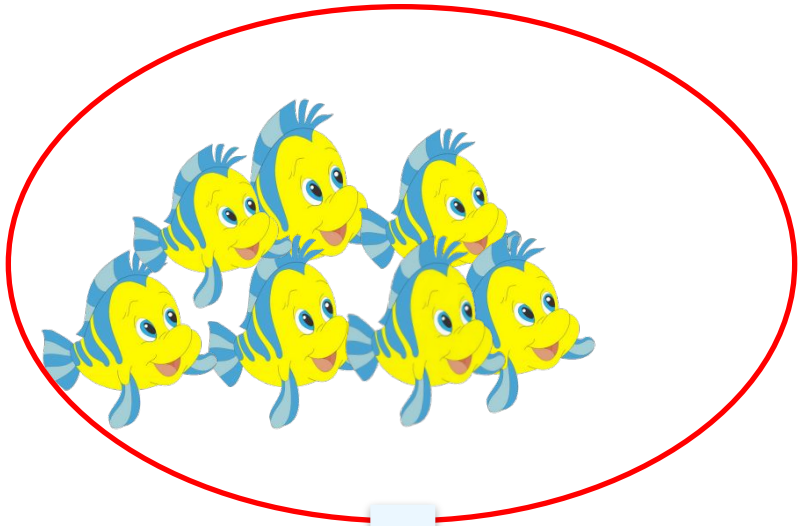

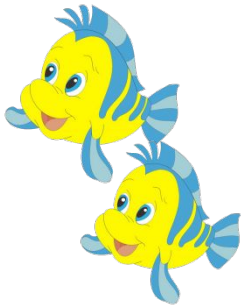

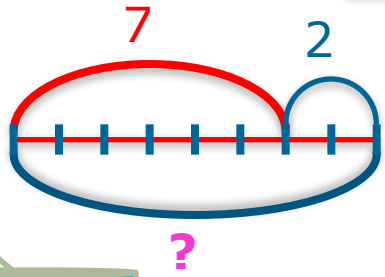

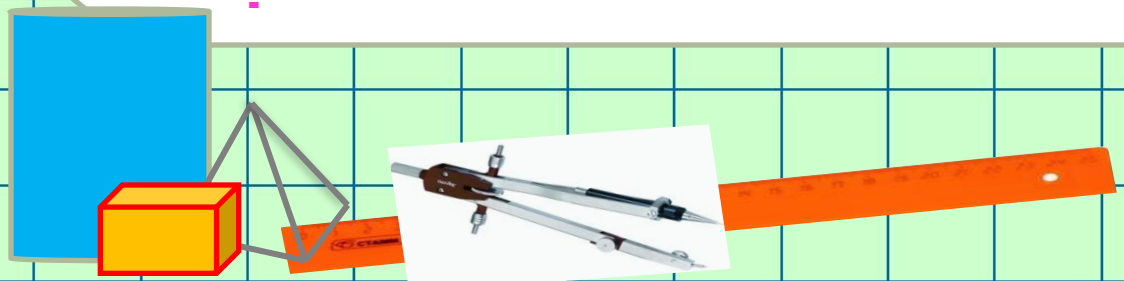

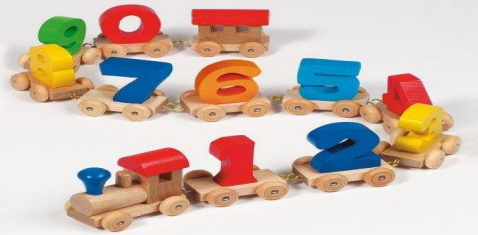

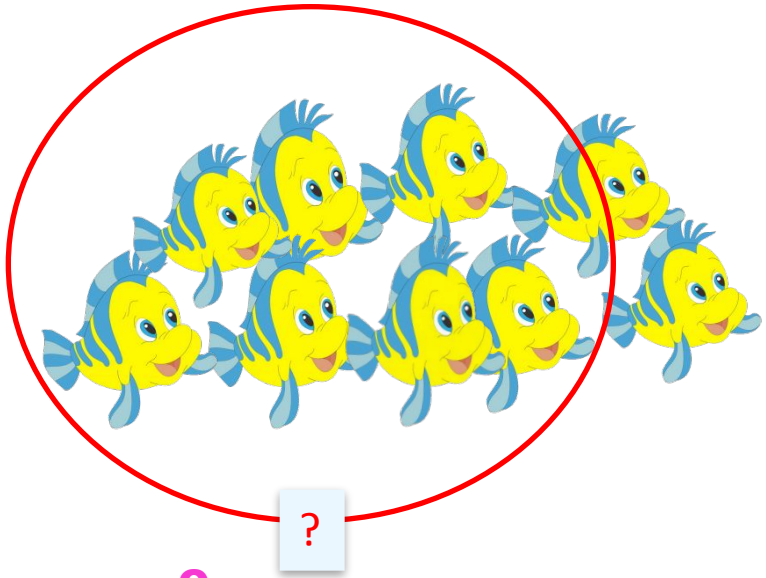

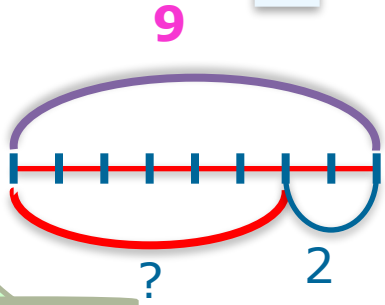

?

7 + 2 = 9

9 - 2 = 7

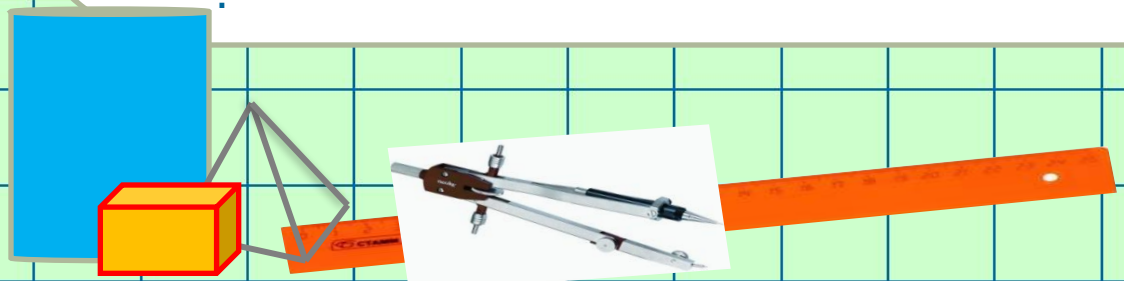

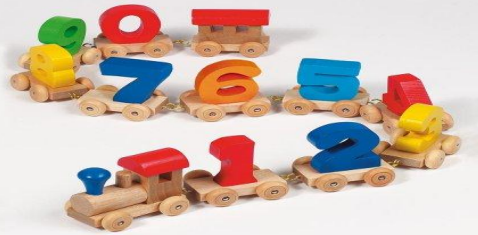