ҮЛЕС

№ 37 сабақ

Ауызша есептеу

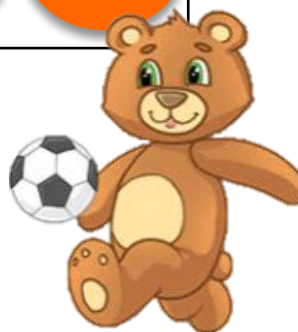

100	55	35	15	12	20	37	33	68	30
990	330	130	410	160	200	430	190	500	340
88	44	40	26	22	27	24	50	38	20
77	33	44	15	78	66	11	40	22	0
660	44	40	26	22	27	24	50	38	20

№ 1

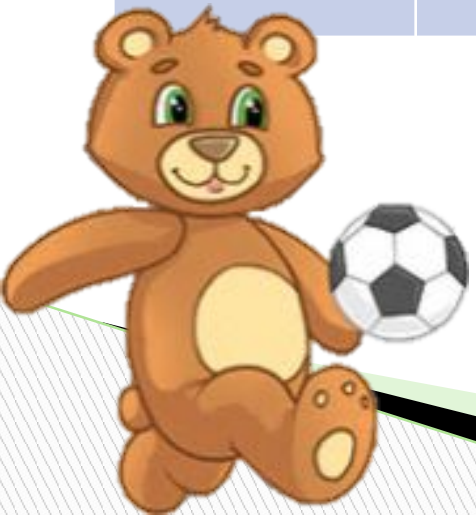

а	16	32	24	8	20	4	36
4 есе кеміт							
4-ке кеміт							

Өзінді тексер!

№ 1

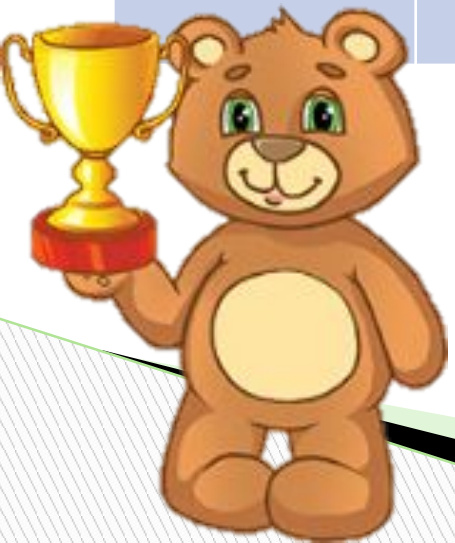

а	16	32	24	8	20	4	36
4 есе кеміт	4	8	6	2	5	1	9
4-ке кеміт	12	28	20	4	16	0	32

Тиісті санды тап

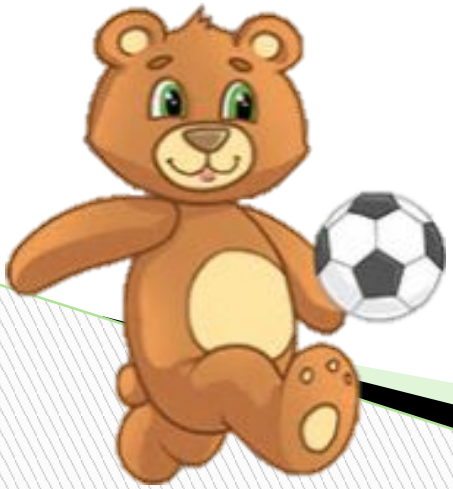

18	3	6

21	7	3

45	9	5	:9

25	5	5	:5

6	1	6	1

Неше бөлік шықты?

Бөлік бұл не?

Бүтінмен салыстырғанда бөлік неше есе кем?

Шоколадты қалай тең екі бөлікке бөлесіз?

Жарты дегенде не түсінесіз?

Жарты дегенде не түсінесіз?

Шоколадты қалай тендей бөліп беруге болады?

2

2

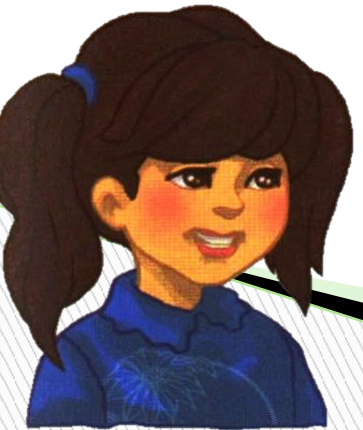

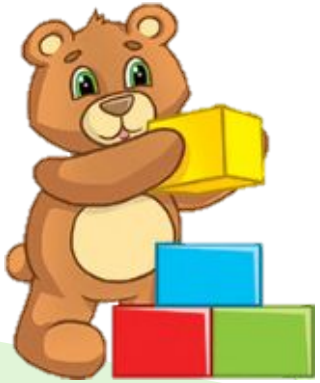

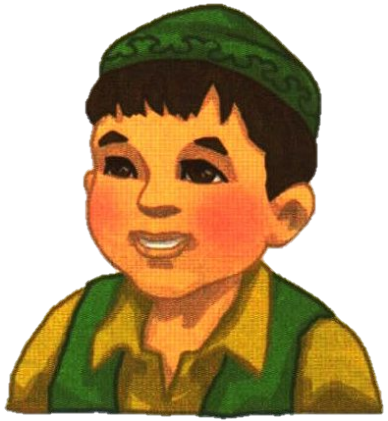

Әрқайсысы неше бөліктен алды?

Бірден

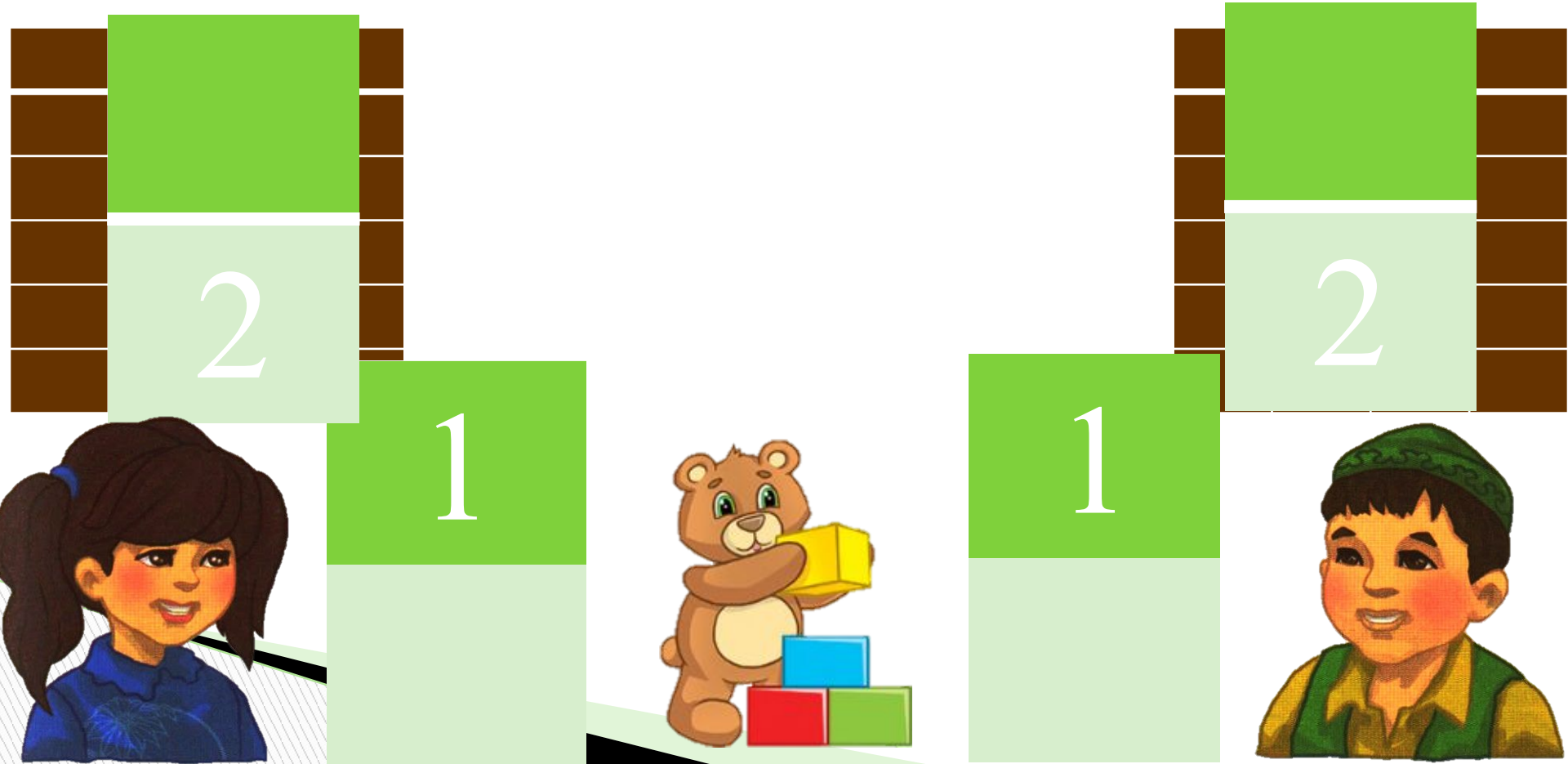

Бұл – екіден бір бөлік.

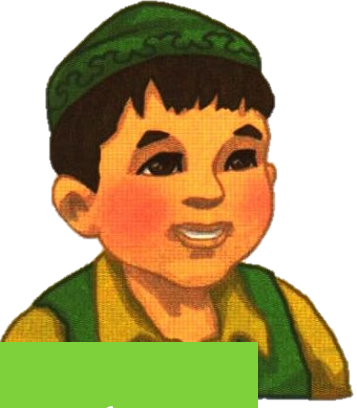

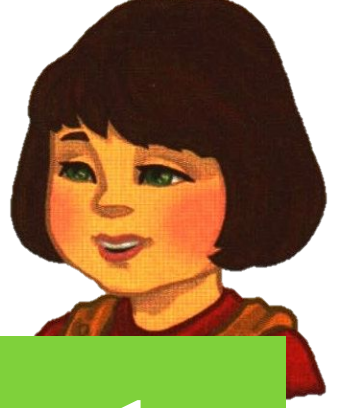

Шоколадты тең екі балаға
Бұлардың әрқайсысына неше
Нешеболады?

Әрқайсысына неше
шоколадтан бөлінгенін білу үшін
бөлінгенін білу керек

1

4

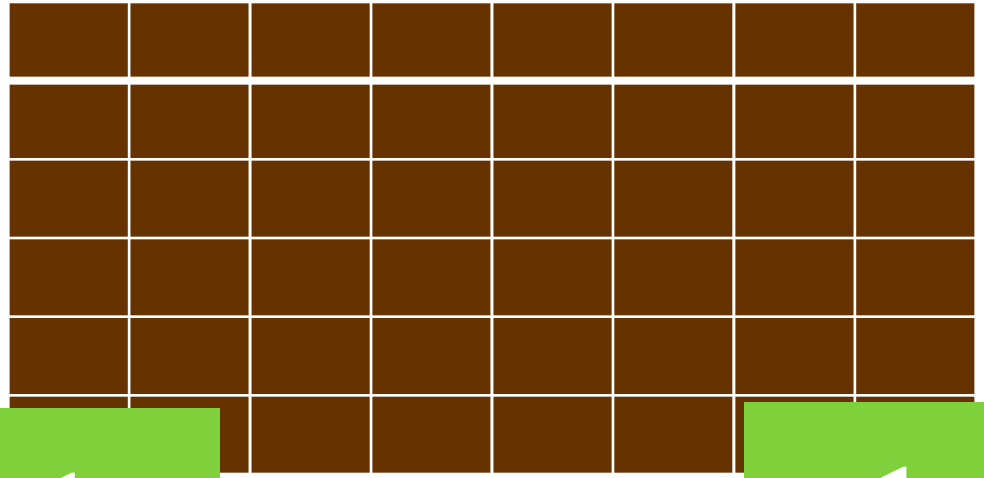

1

4

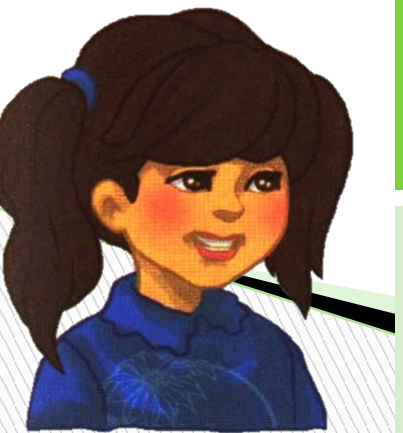

1

4

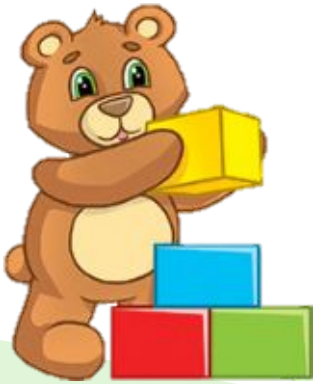

1

4

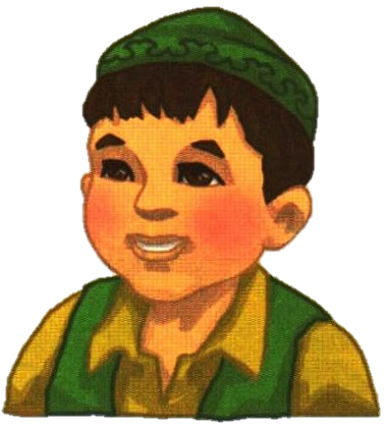

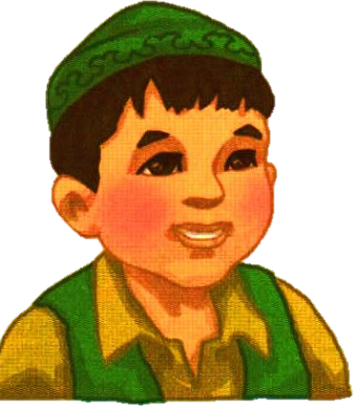

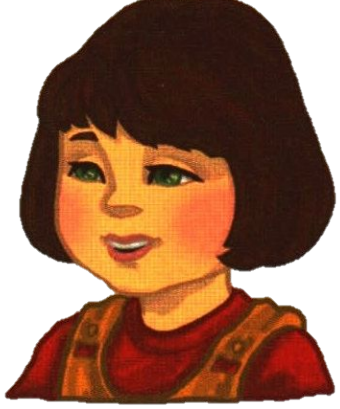

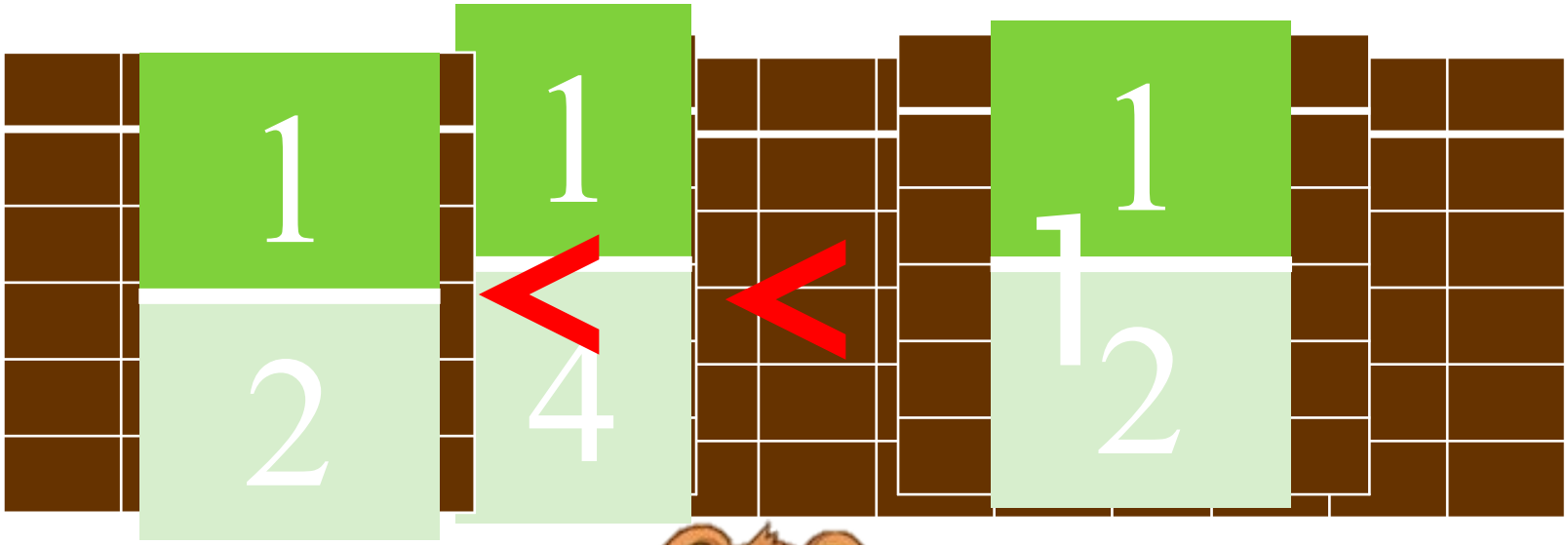

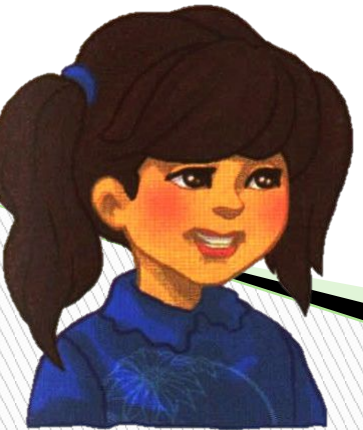

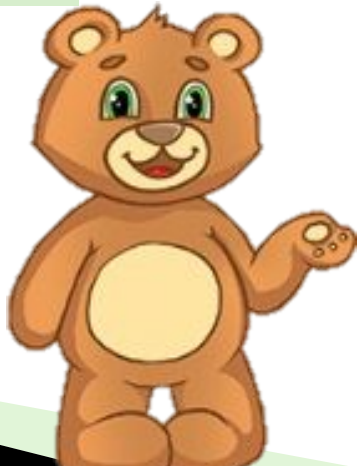

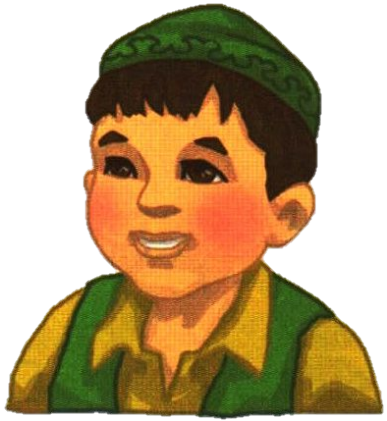

Бөлік бүтіннен кіші:
бір бөлік па немесе
екіден бір бөлік пе?

Қай бөлік кіші: Төрттен
Бөлік бүтіннен кіші ме?

№2

Алма неше теңдей бөлікке бөлінген?

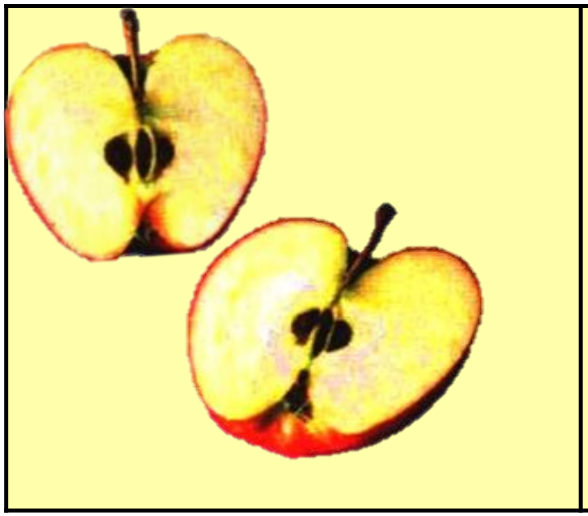

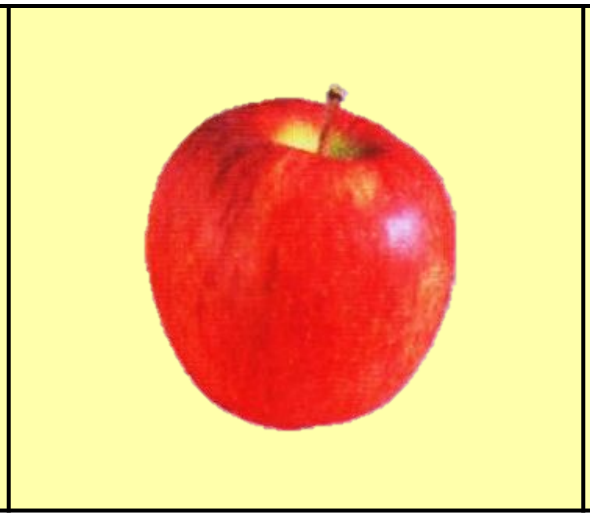

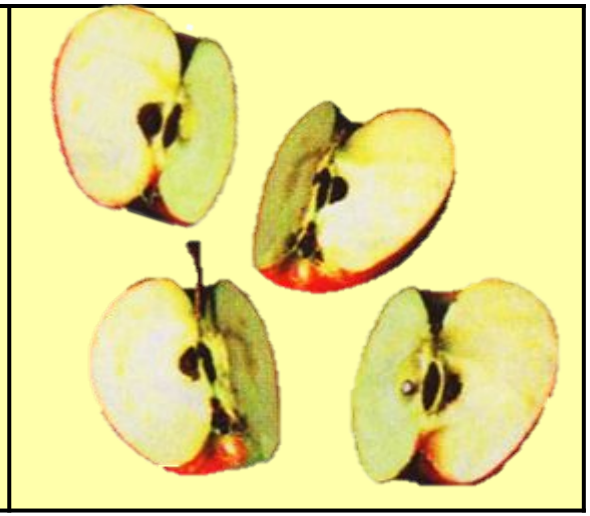

екі бөлікке

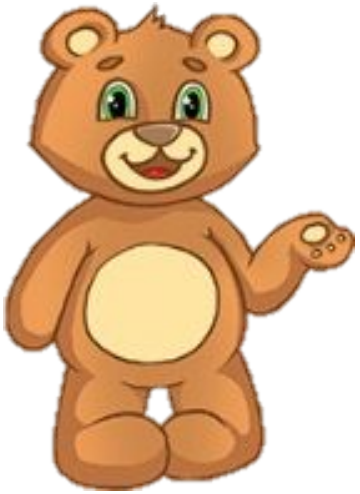

төрт бөлікке

№2

Жарты алма бүтін алманың қандай бөлігі?

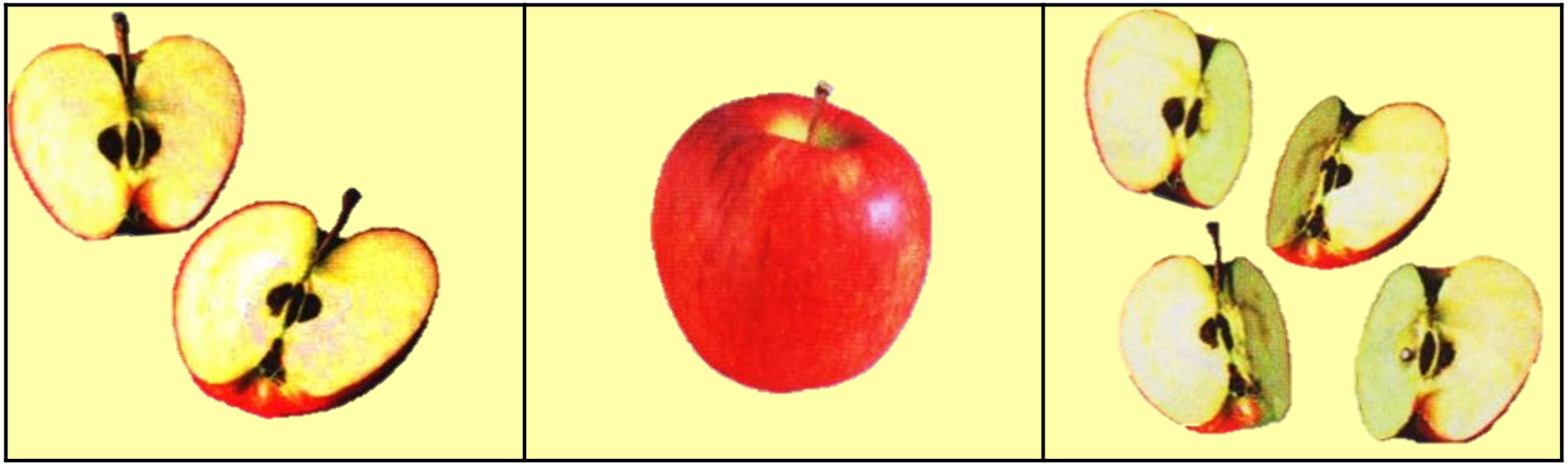

$\frac{1}{2}$

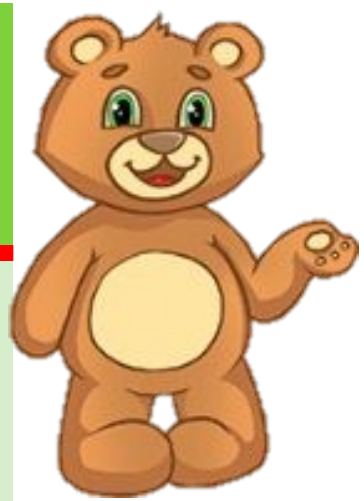

$\frac{1}{4}$

№3 (а)

Торт неше бөлікке бөлінді?

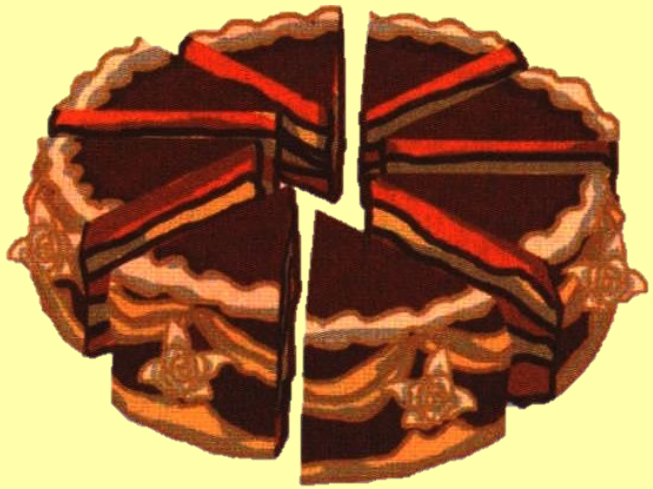

Дөңгелек неше бөлікке бөлінді?

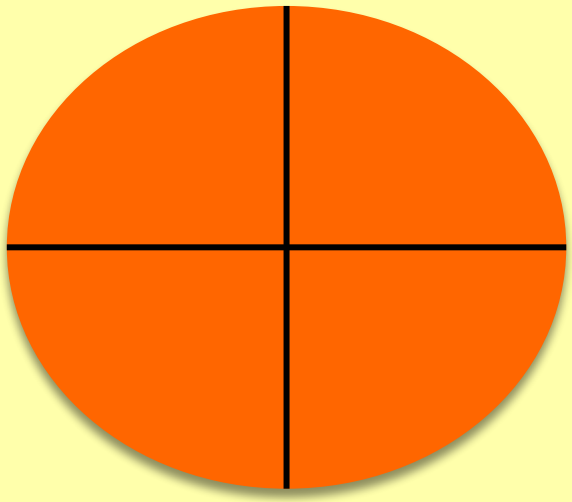

8-ге

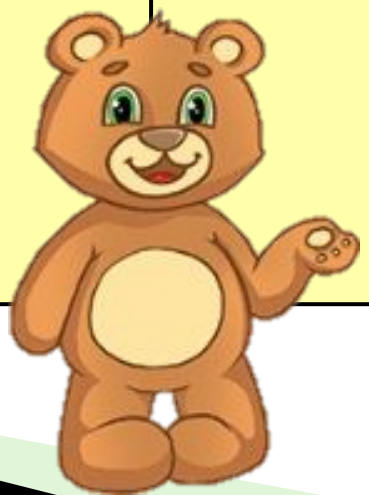

4-ке

№3 (а)

$\frac{1}{3}$

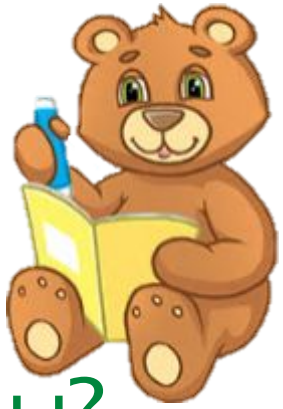

Жолақтың бір бөлігі қалай аталады?

Жолақ неше бөлікке бөлінген?

үштен бір

3 бөлікке

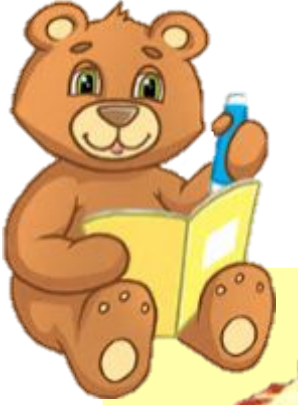

№3 (ә)

Бүтіннің бөлігін ата

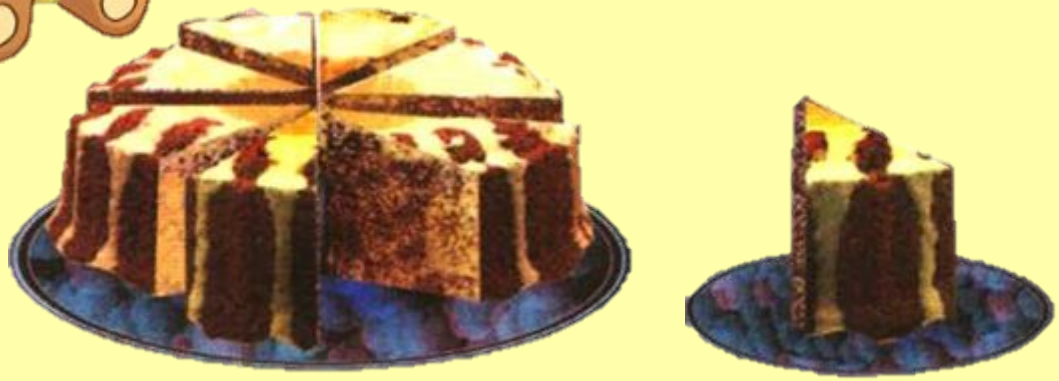

$\frac{1}{8}$

$\frac{1}{4}$

№3 (б)

Фигураның қандай бөлігі боялмаған?

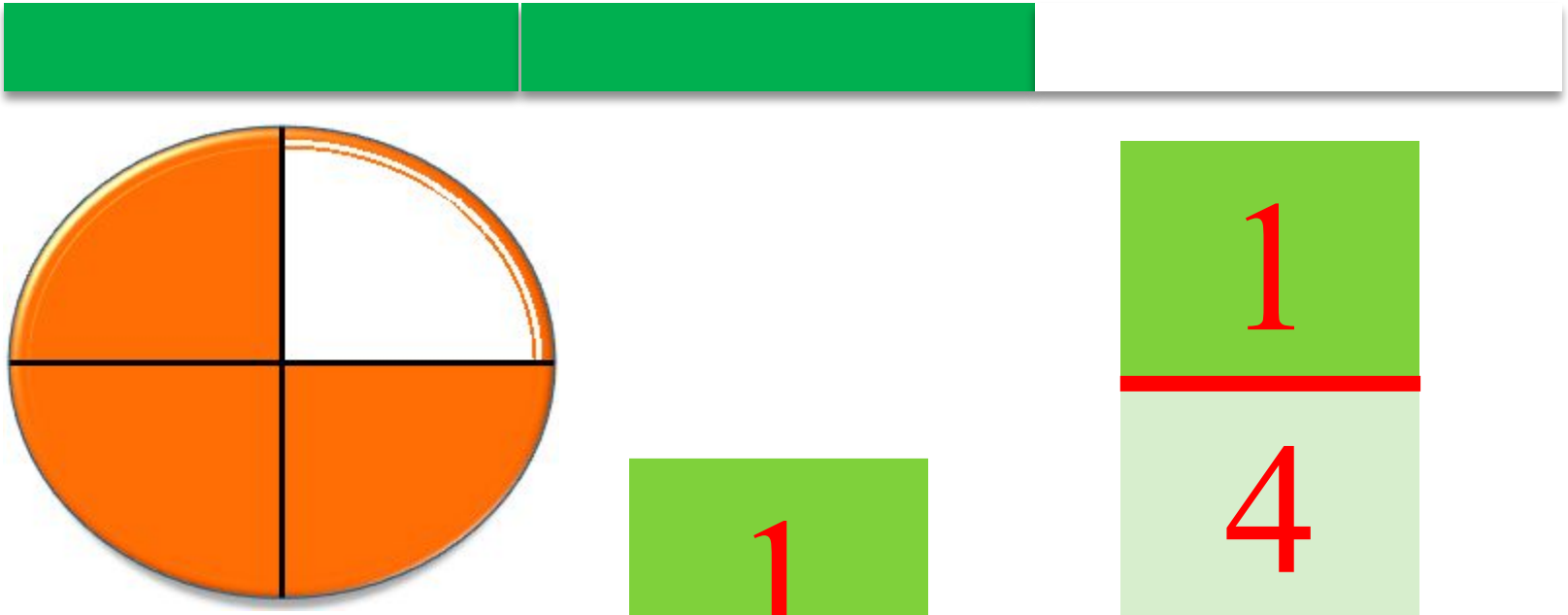

$\frac{1}{4}$

$\frac{1}{3}$

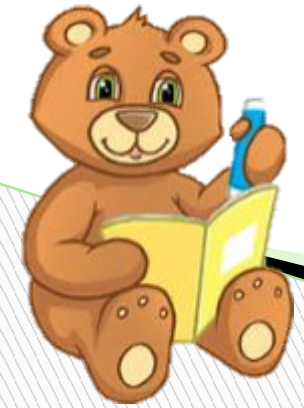

№4

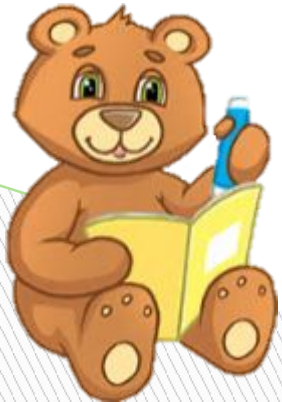

Фигураның қандай бөлігі боялған?

$\frac{1}{4}$

$\frac{1}{3}$

$\frac{1}{8}$

$\frac{1}{9}$