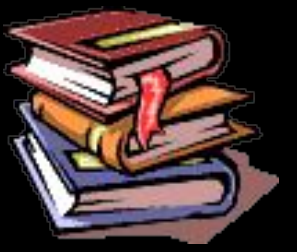

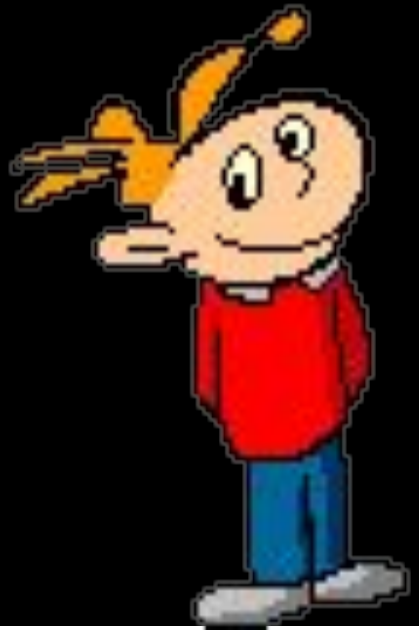

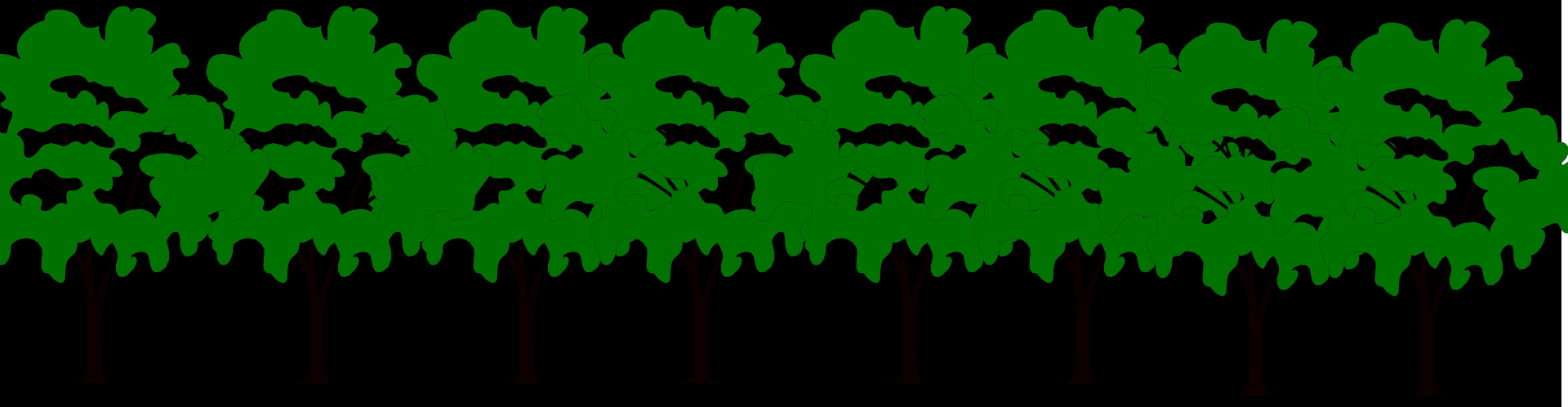

8 деревьев растут в ряд на расстоянии 3 метра друг от друга. Каково расстояние между двумя крайними деревьями?

Как за одну секунду увеличить число на 12, не производя сложения?

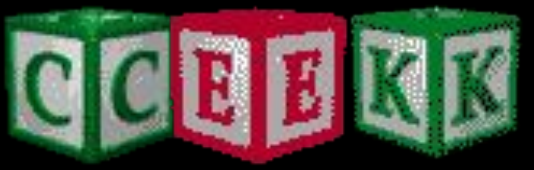

98

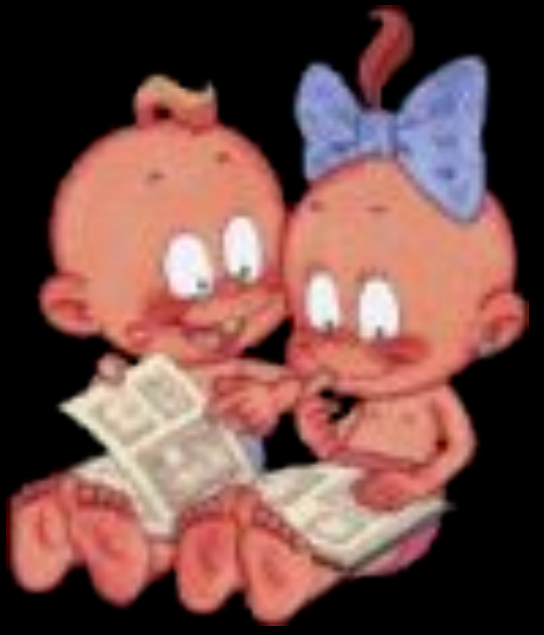

Попробуйте нарисовать 2 квадрата так, чтобы все 9 песиков оказались в отдельных боксах.

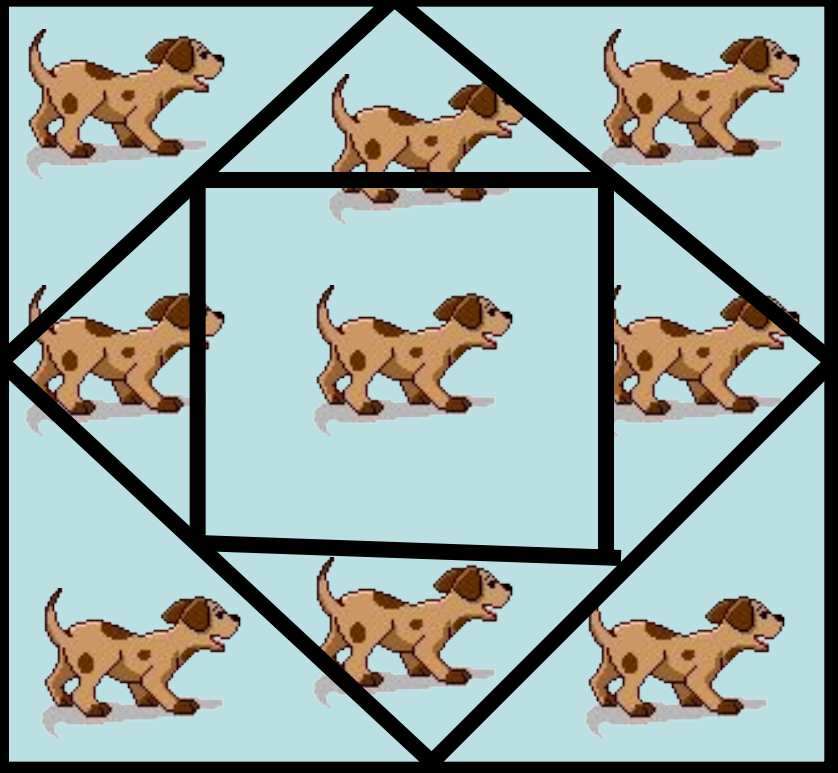

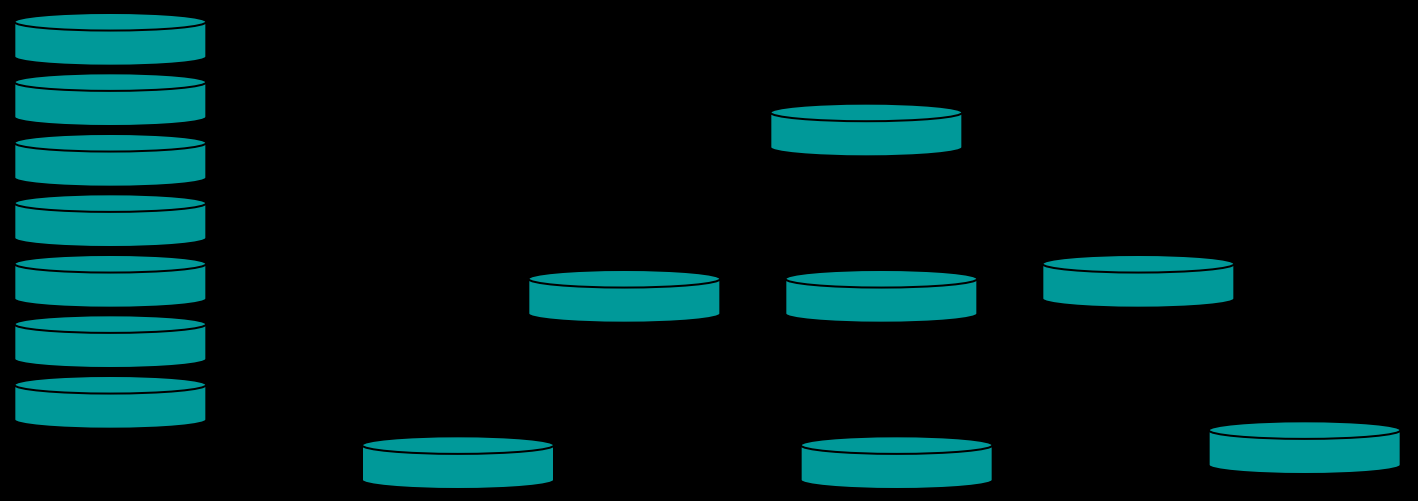

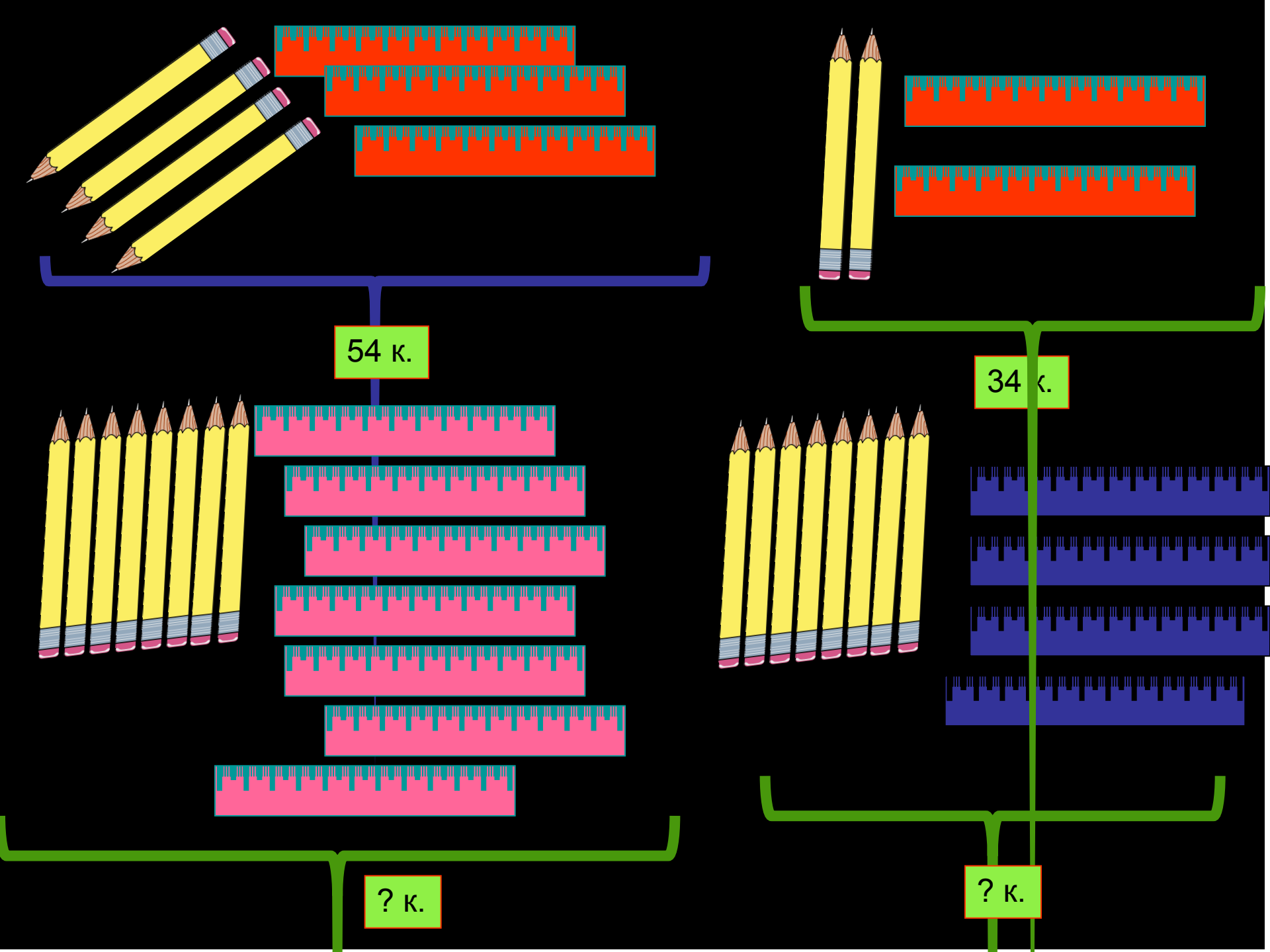

Разложи на столе 7 монет в 5 рядов по 3 монеты в каждом. Ряды могут идти в любом направлении.

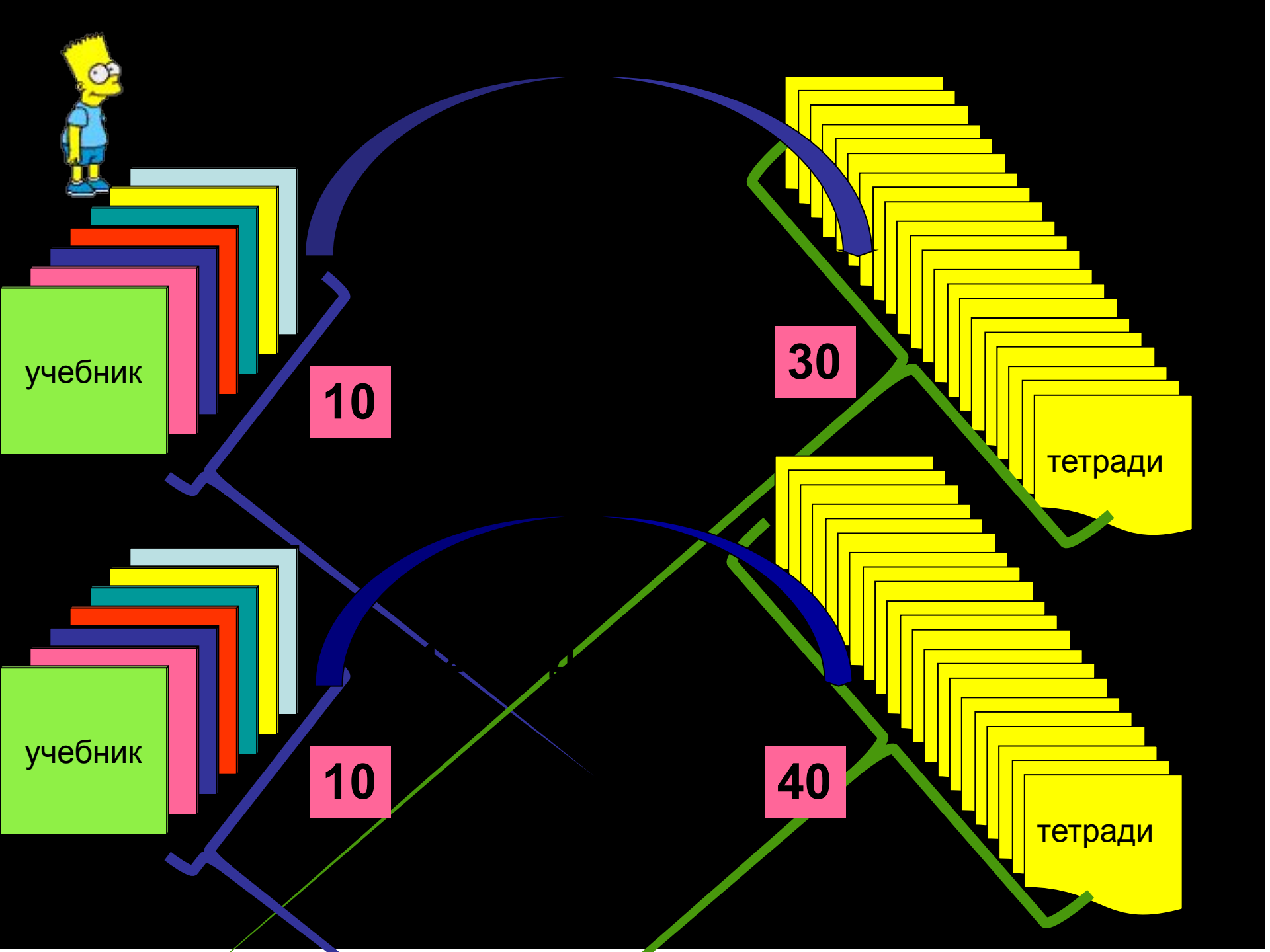

54 к.
? к.
34 к.
? к.

учебник
10
30
тетради
учебник
10
40
тетради

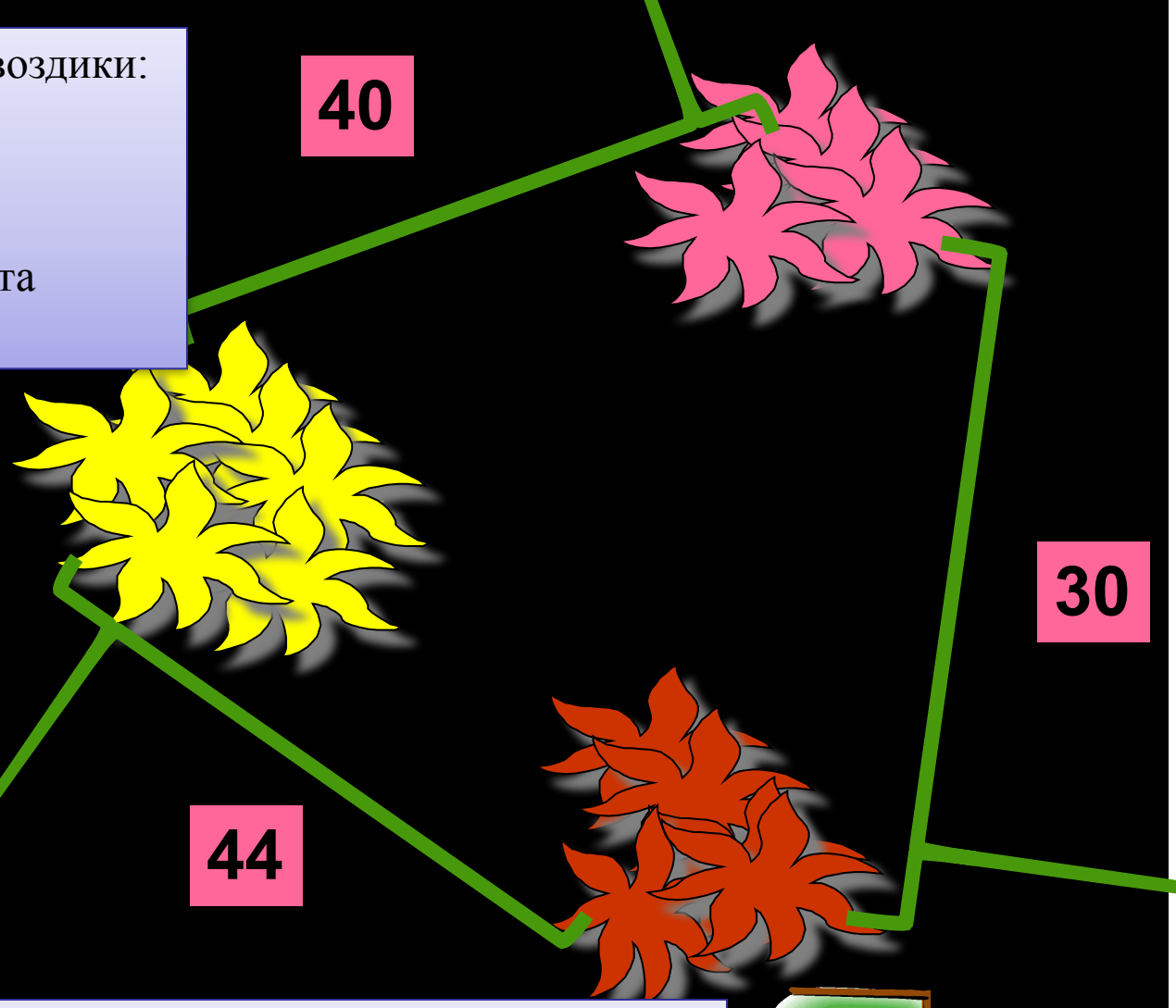

В оранжерее были срезаны гвоздики:
Желтых и розовых – 40 шт,
Розовых и красных – 30 шт,
Красных и желтых – 44 шт.
Сколько гвоздик каждого цвета
было срезано в оранжерее?

(40 + 30 + 44) : 2 = 57 всего срезали цветов.
57 – 30 = 27 гвоздик желтых
40 – 27 = 13 гвоздик розовых
30 – 13 = 17 гвоздик красных

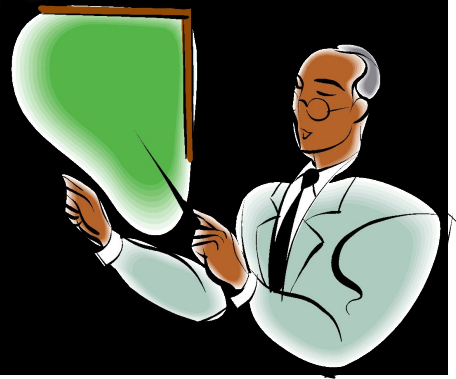

	Белов	Чернов	Рыжов
Блондин	----------	+	
Брюнет	----------	----------	+
Рыжий	+	----------	----------

туфли	Аня	Валя	Наташа
Белые	+	----------	----------
Зеленые	----------	----------	+
Синие		+	----------

платье	Аня	Валя	Наташа
Белое	+	----------	----------
Зеленое	----------	+	
Синее	----------		+

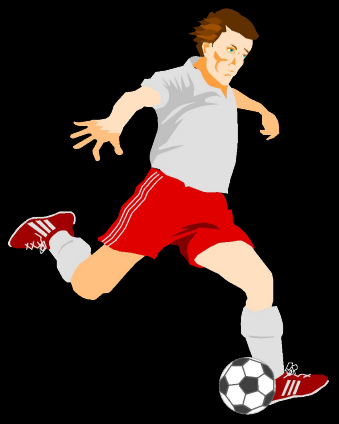

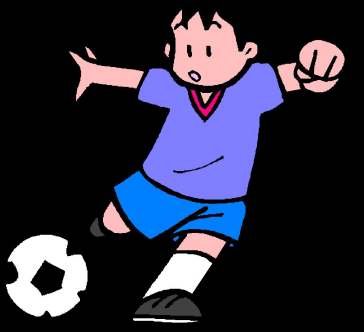

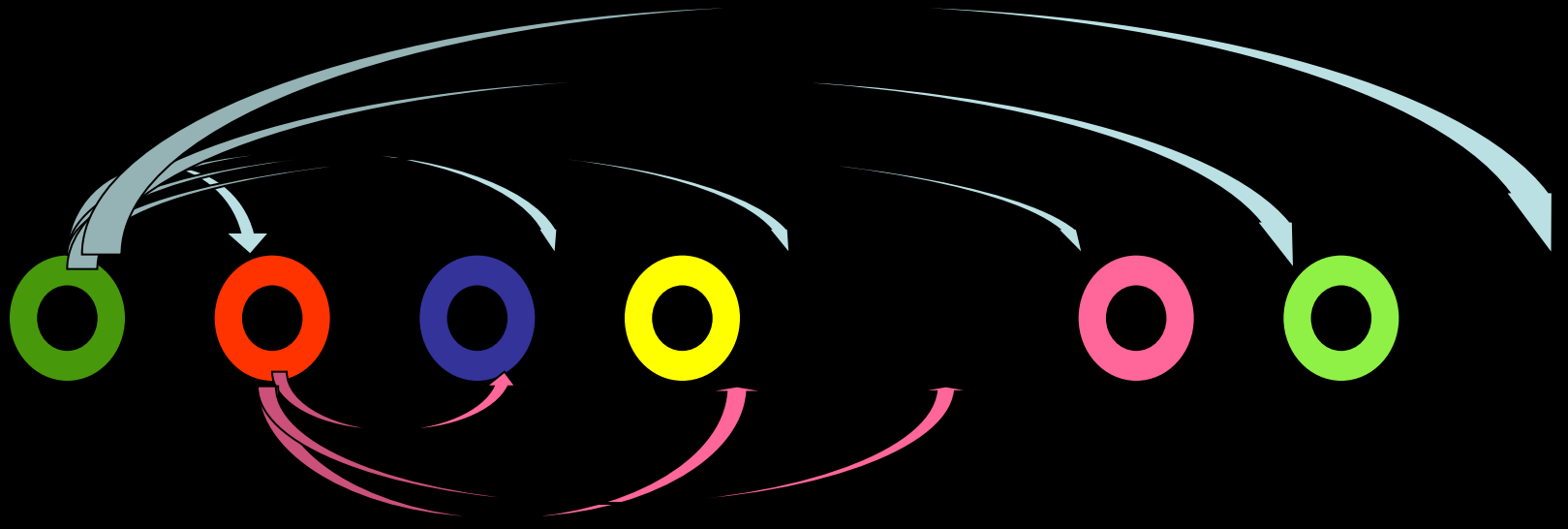

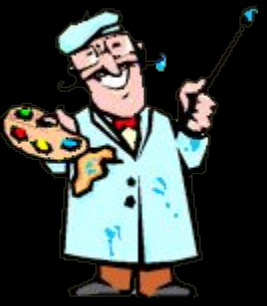

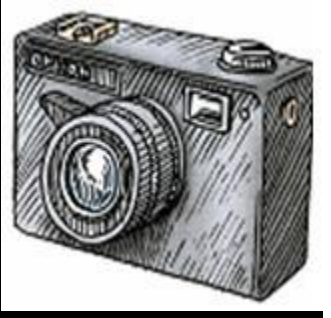

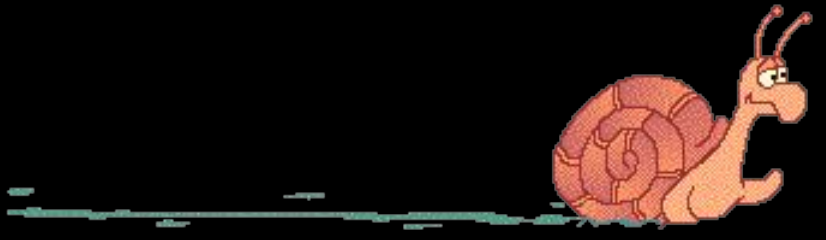

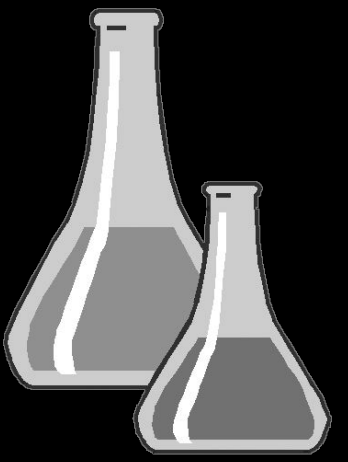

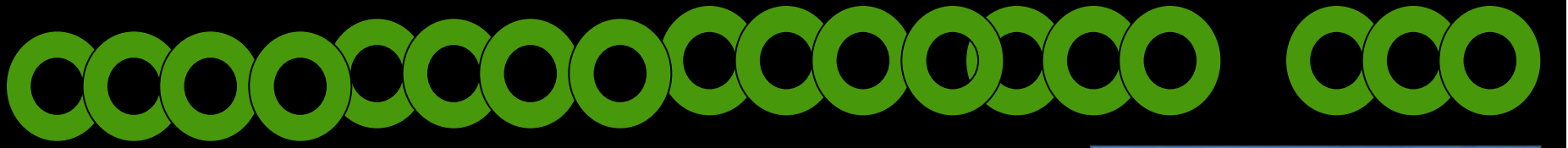

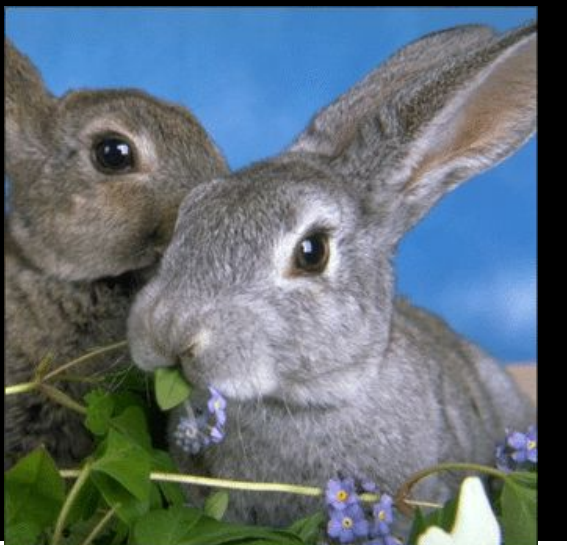

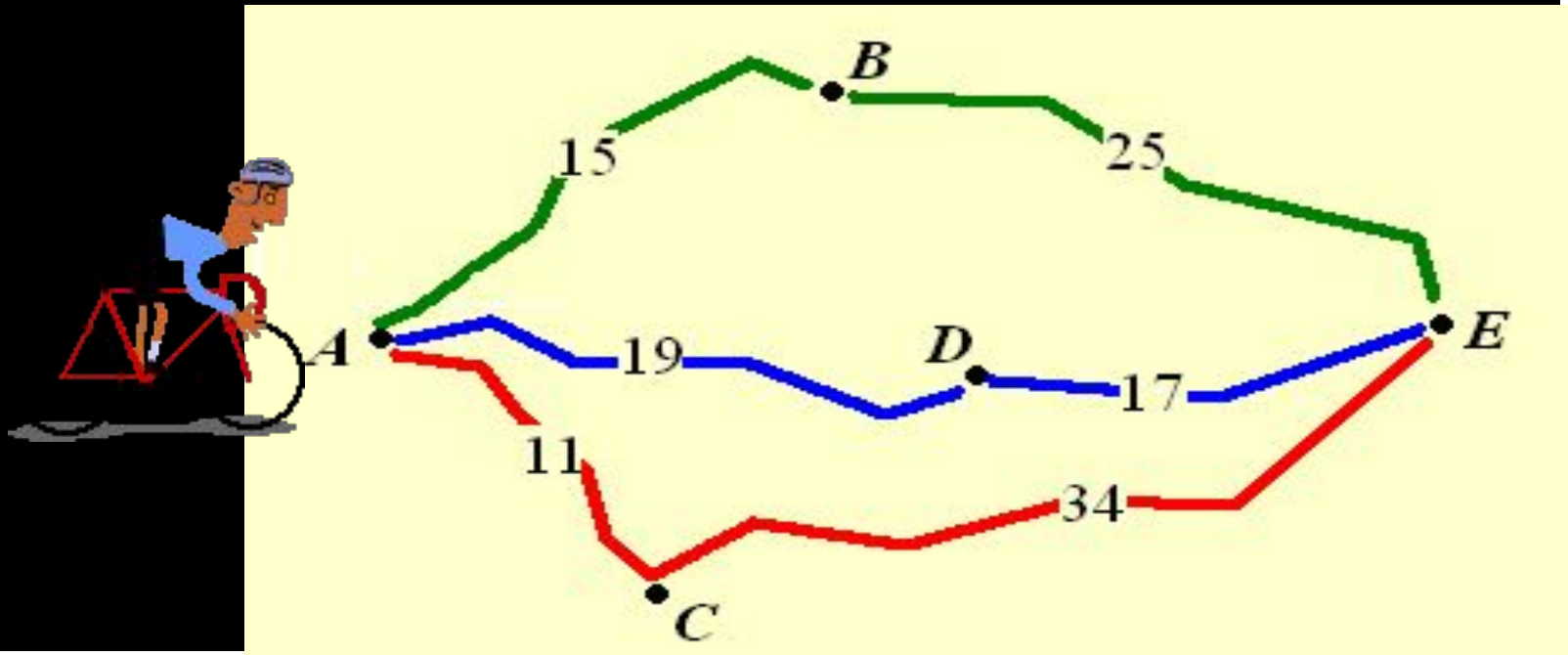
B
15
25
A
19
D
17
E
11
34
C

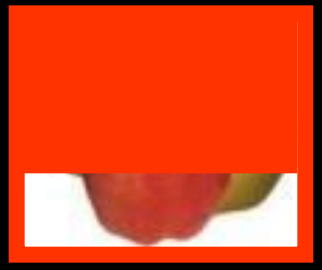

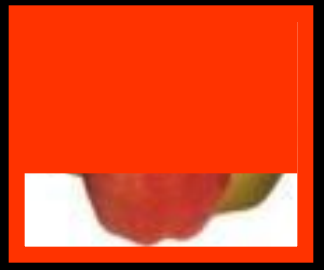

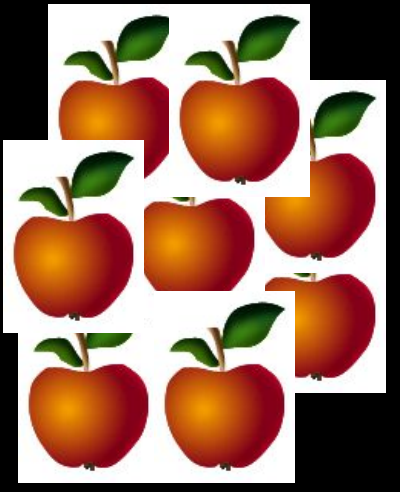

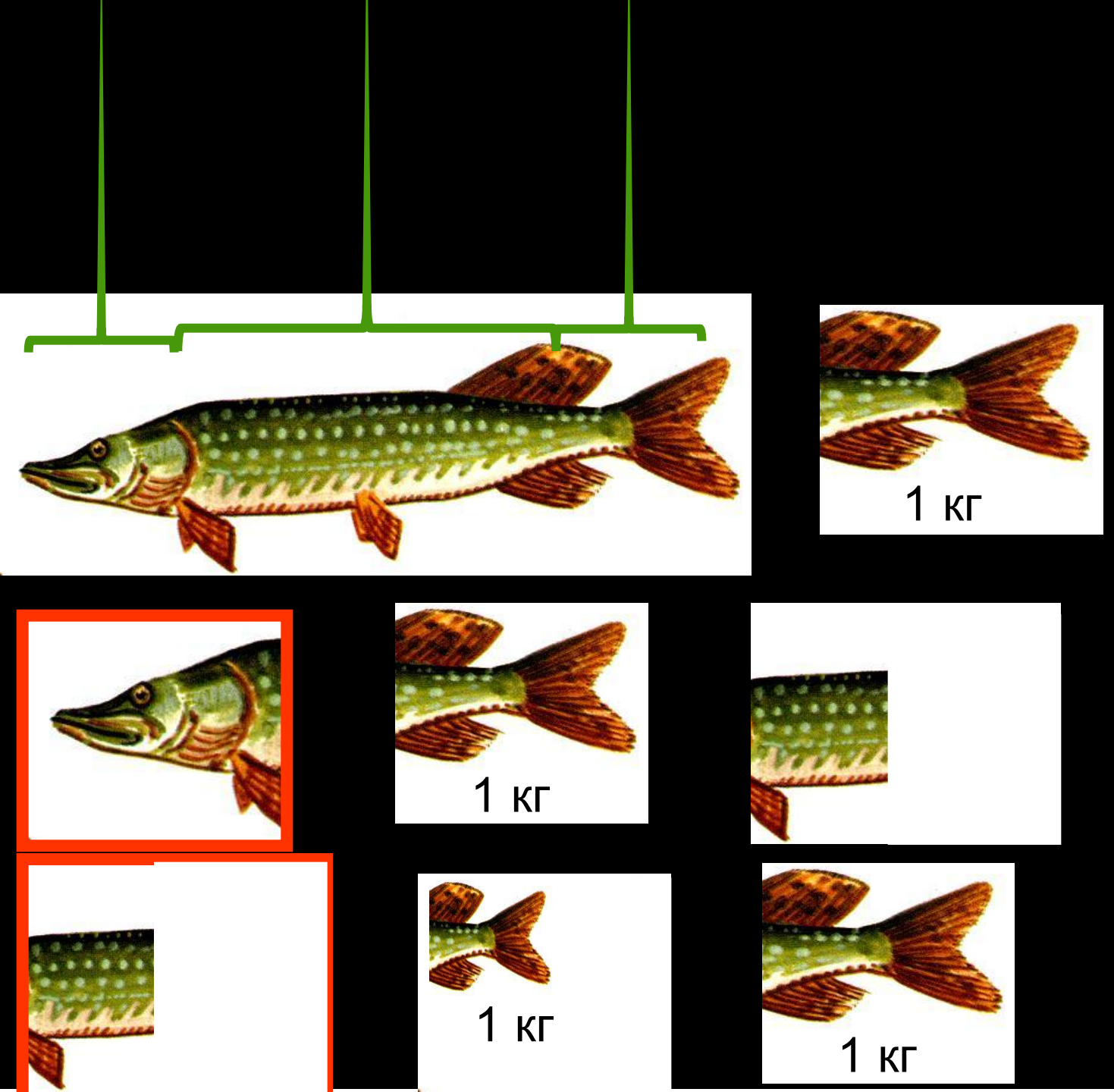
1 кг
1 кг
1 кг
1 кг

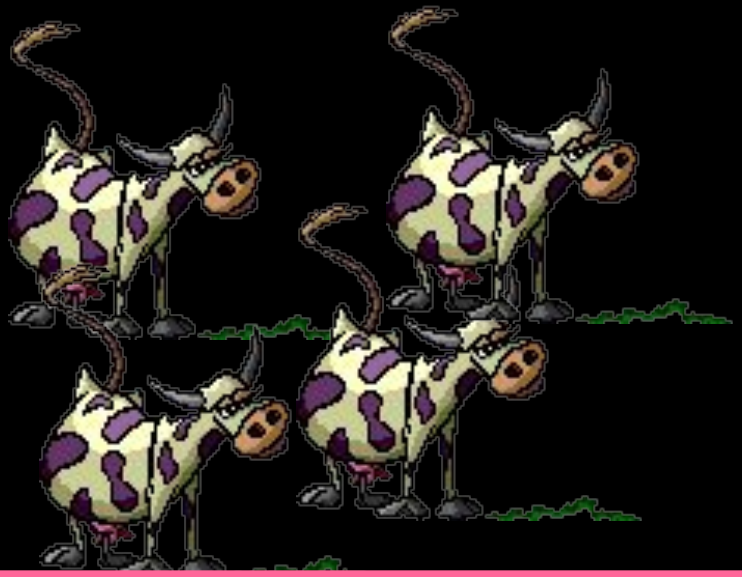

5

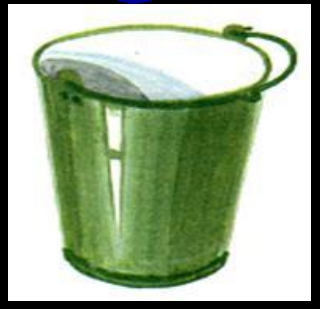

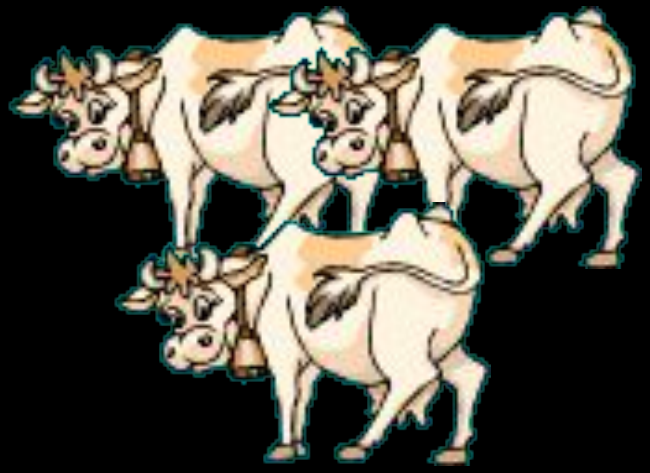

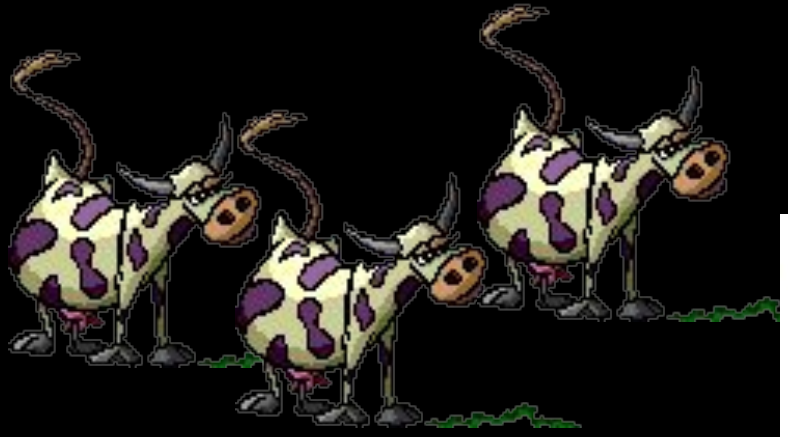

4

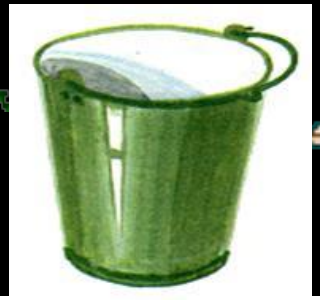

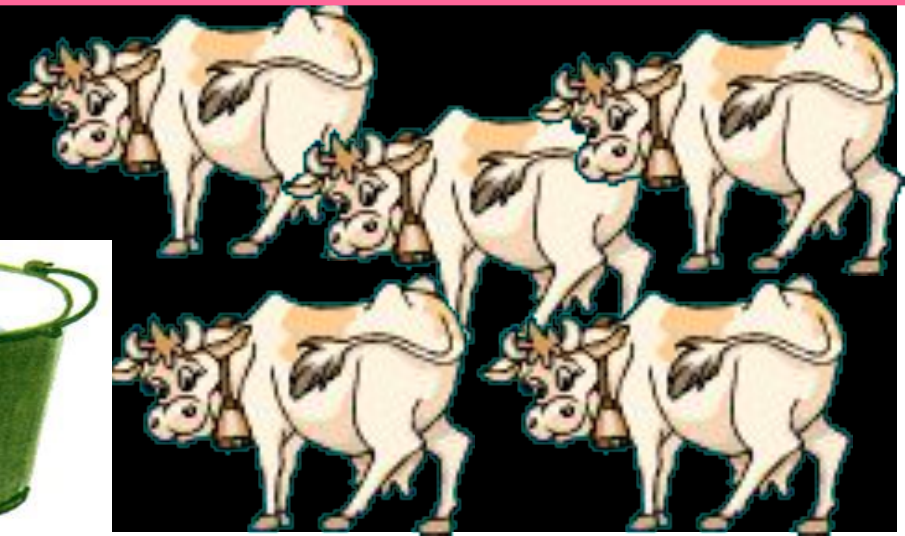

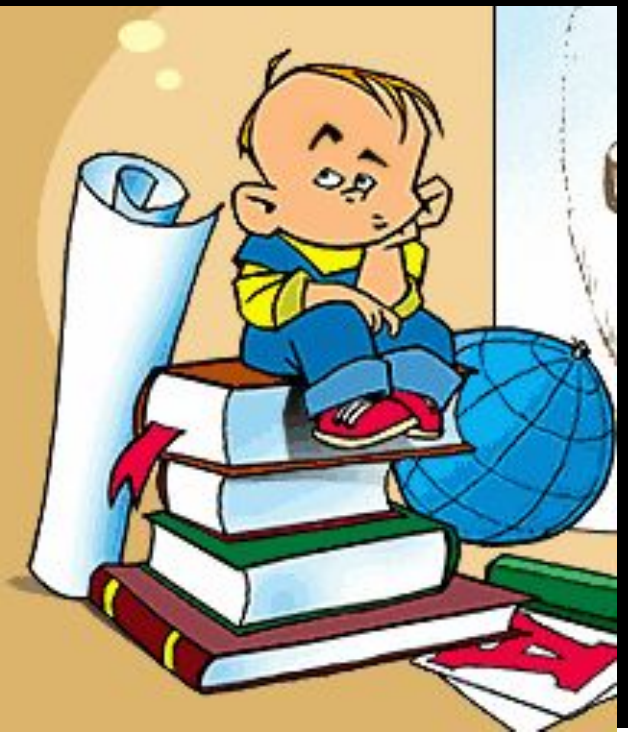

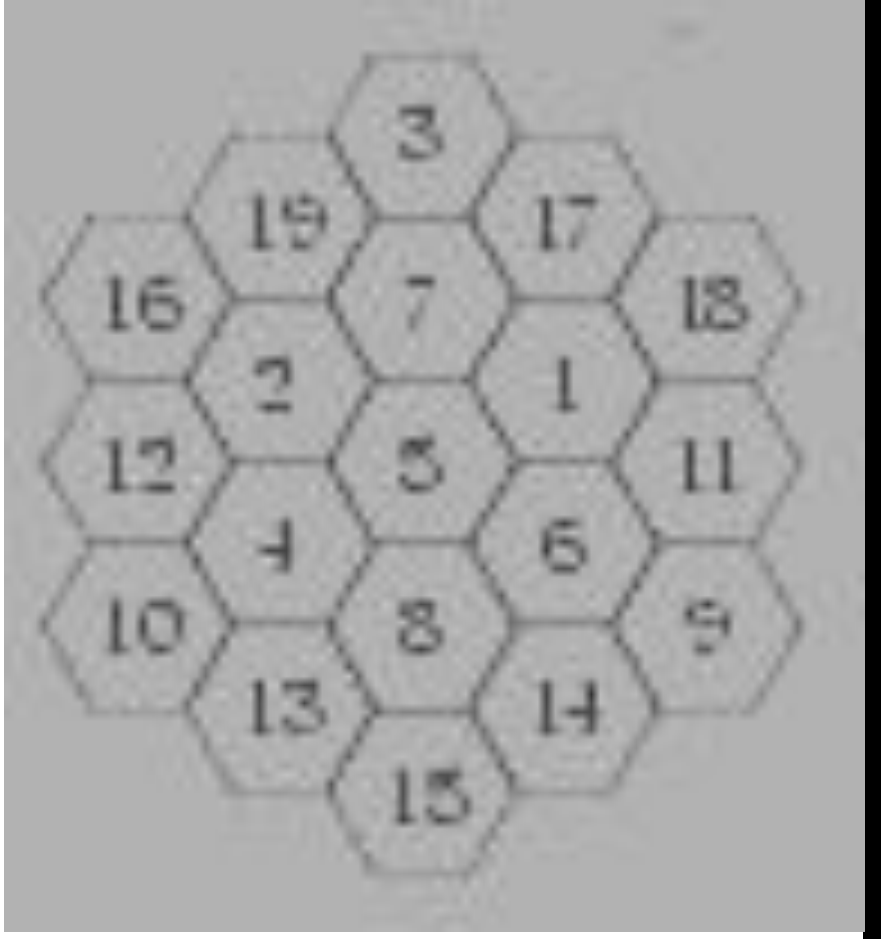
3
19
17
16
7
18
2
1
12
5
11
4
6
10
8
9
13
14
15

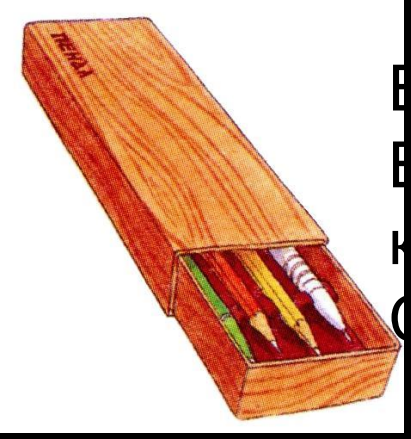

В
В
к
с

,

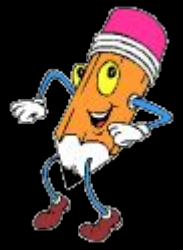

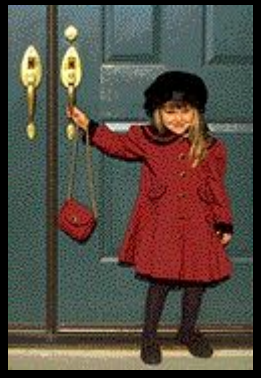

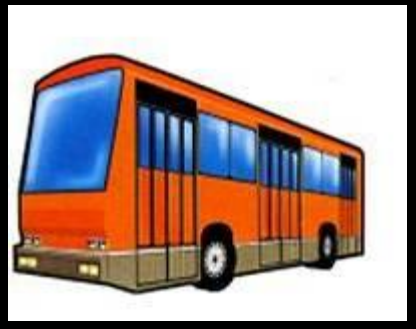

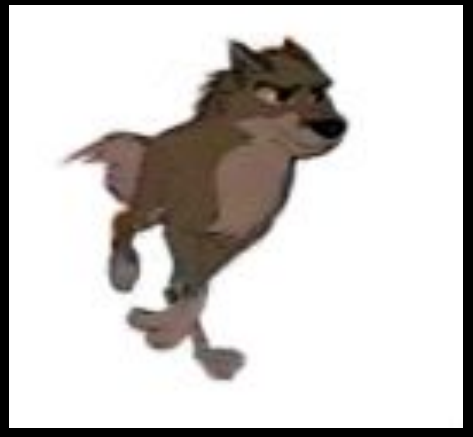

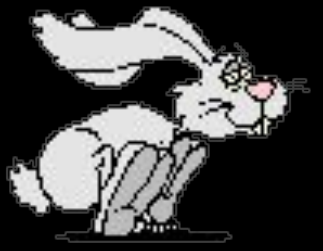

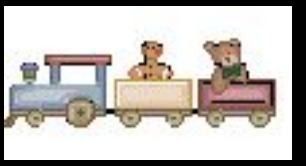

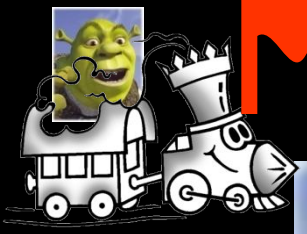

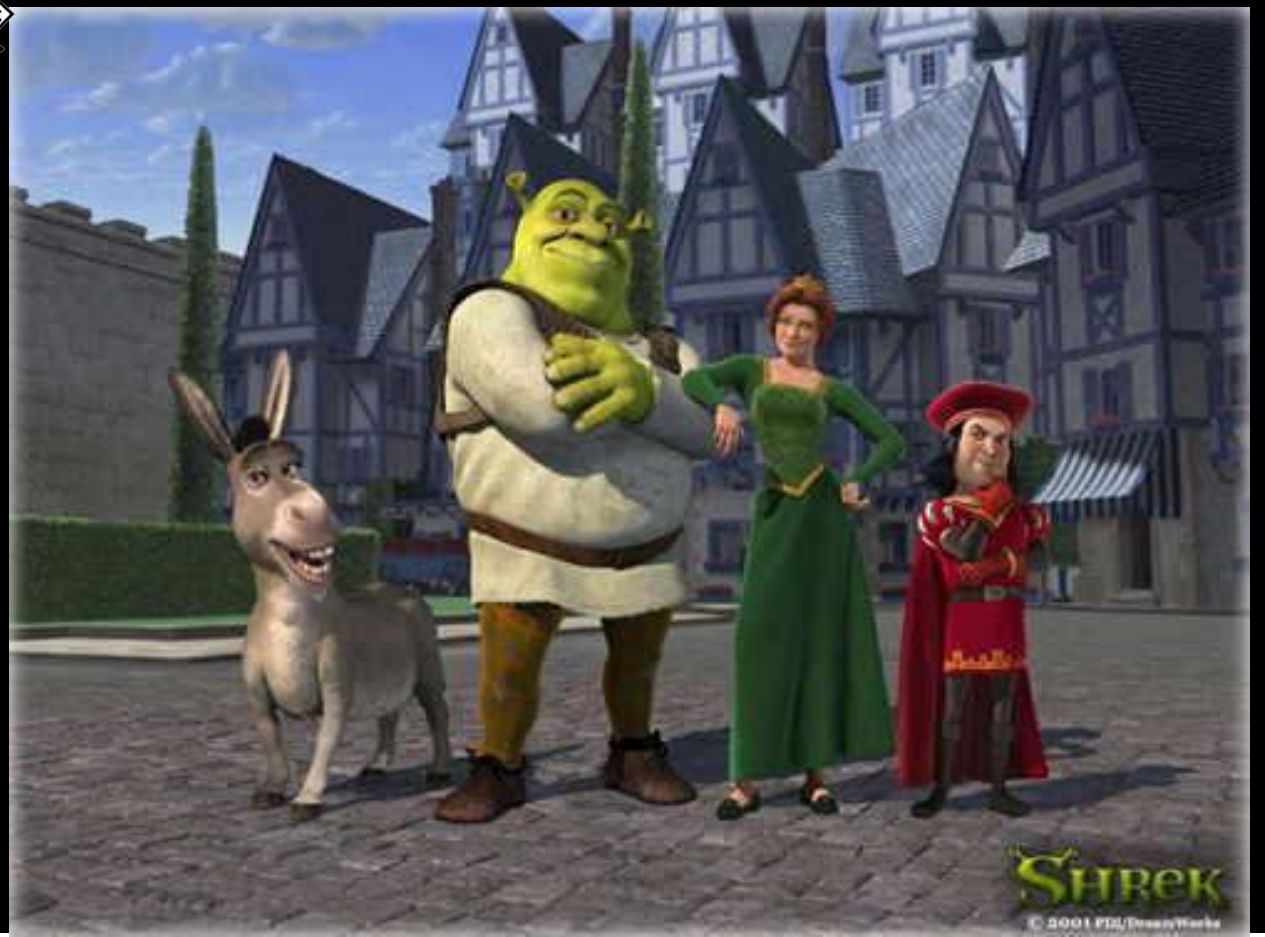
SHREK

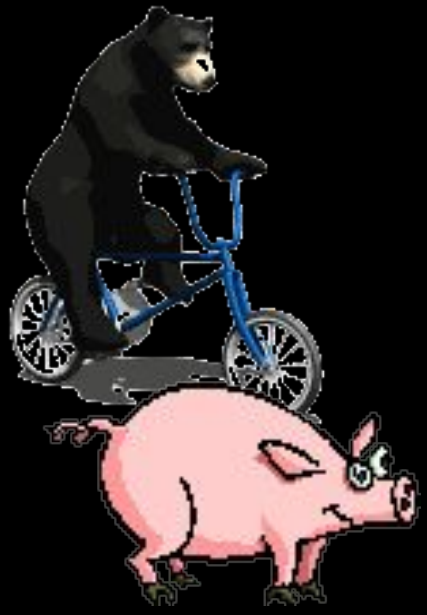

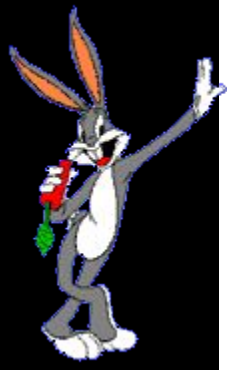

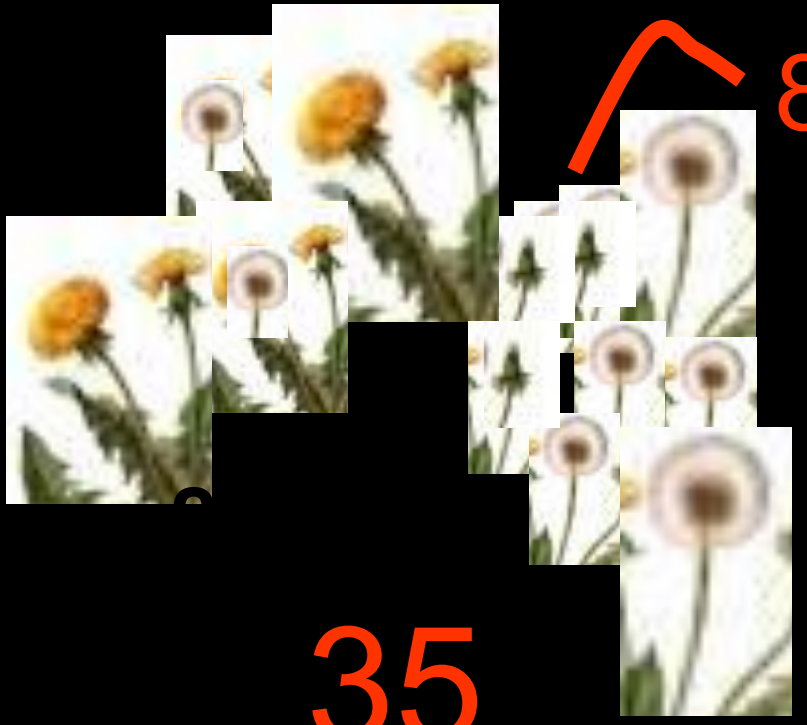

8

35

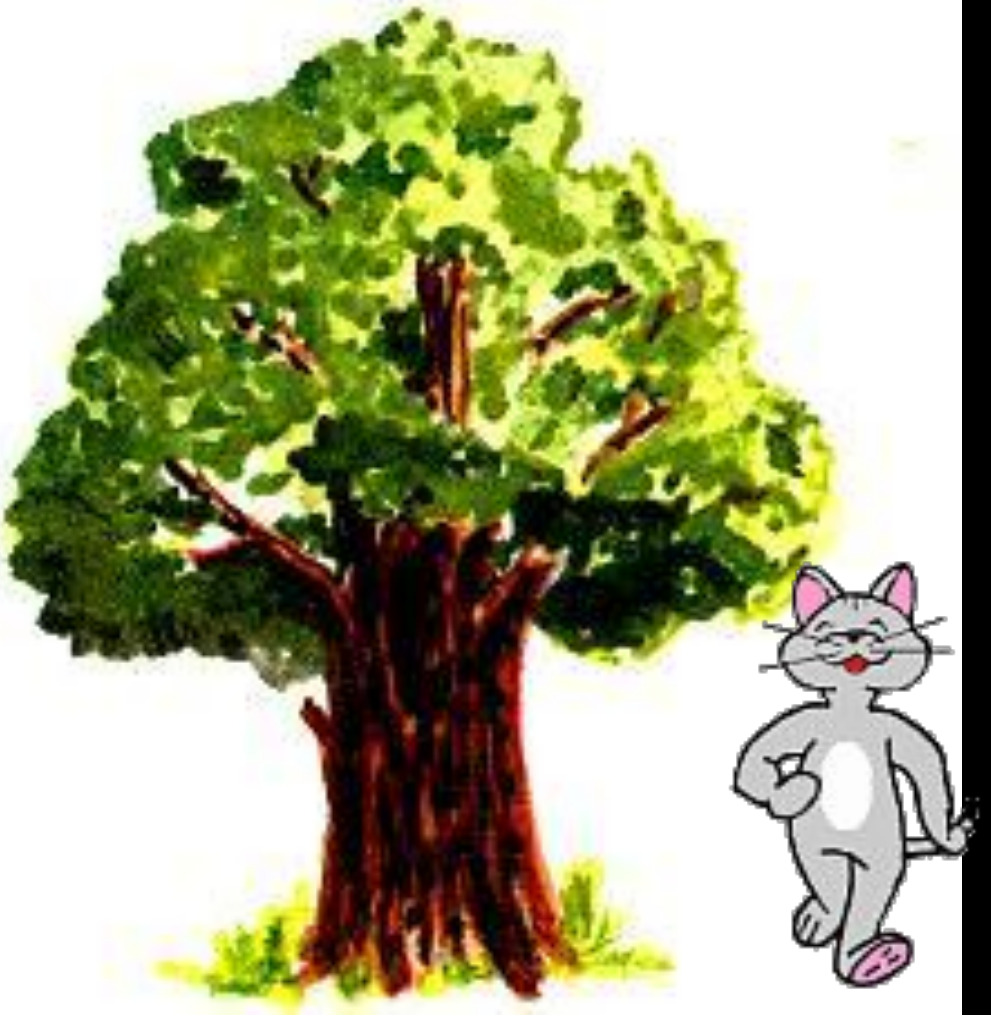

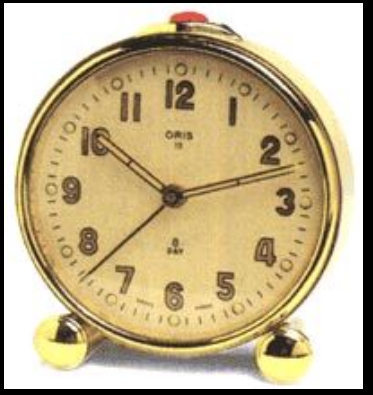
12
1
2
3
4
5
6
7
8
9
10
11

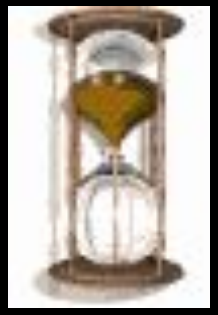

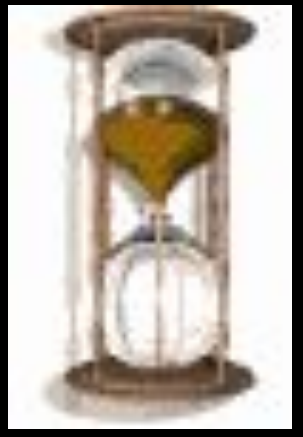

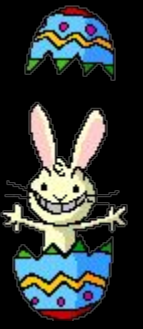

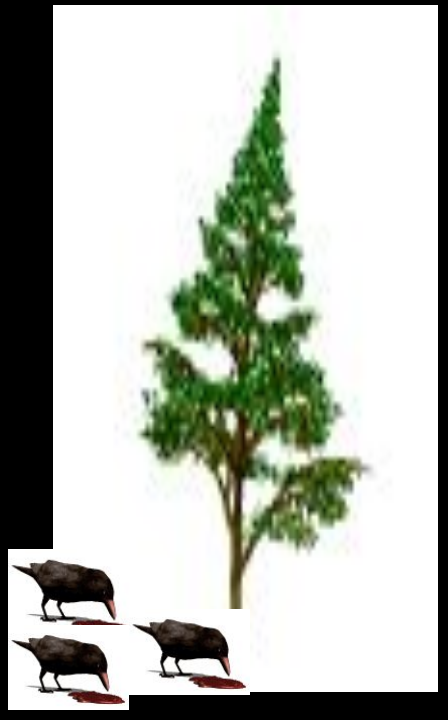

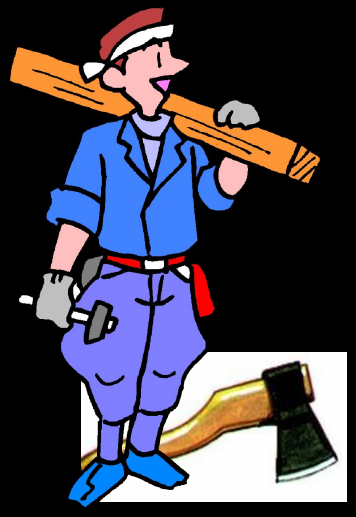

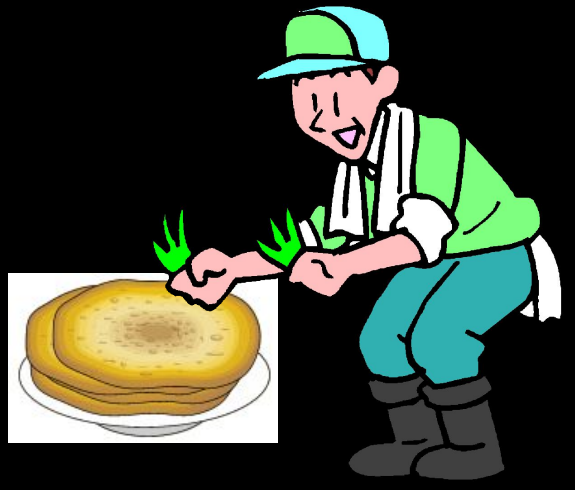

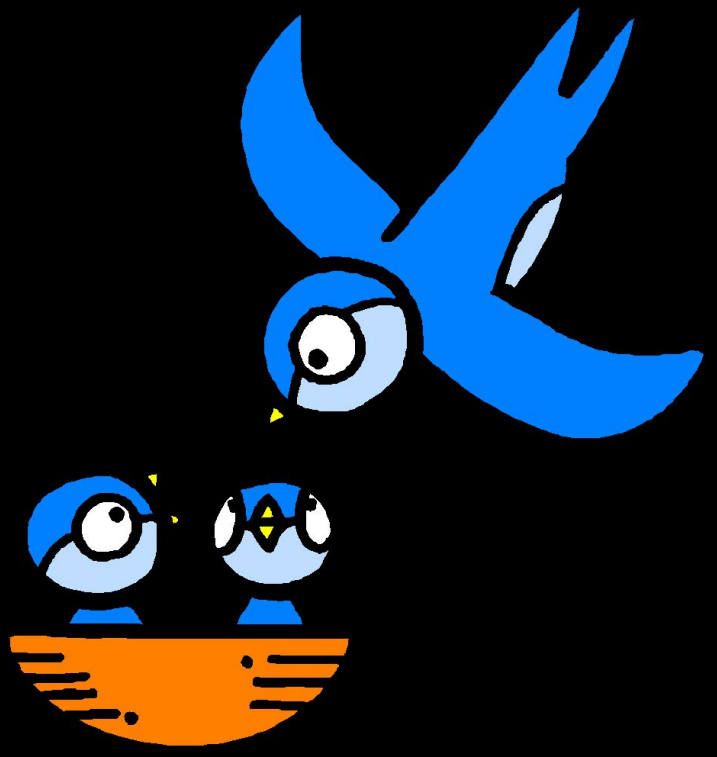

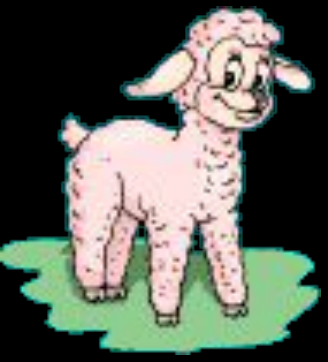

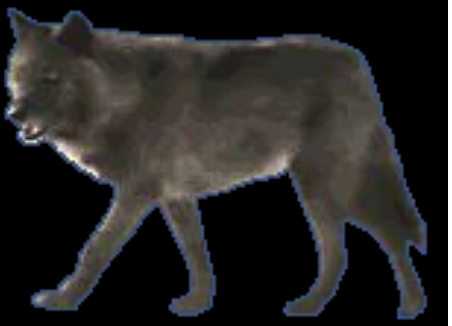

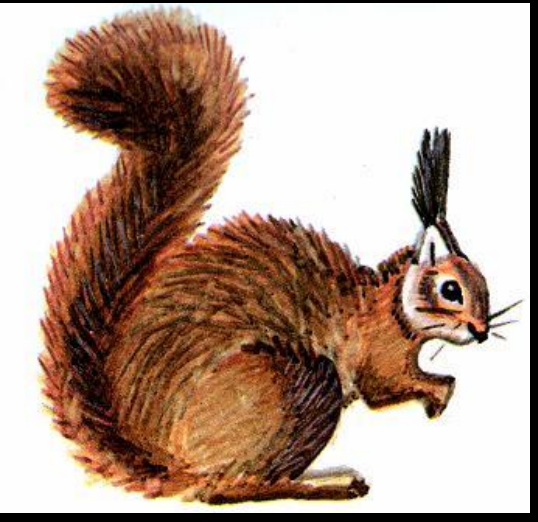

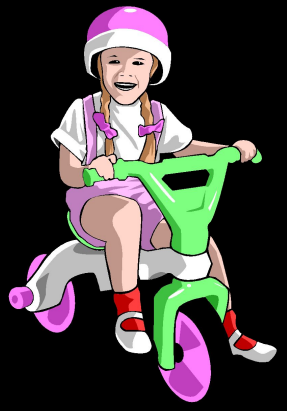

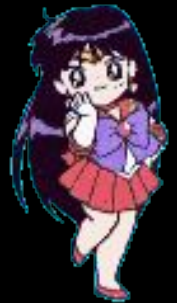

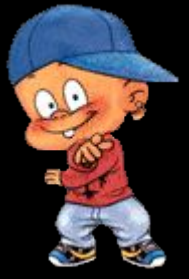

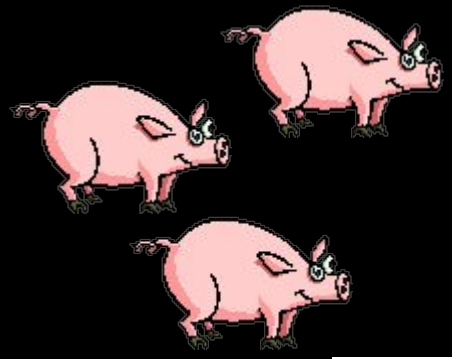

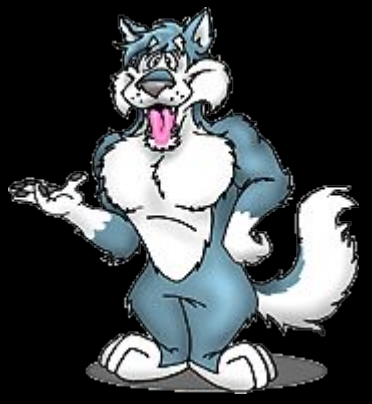

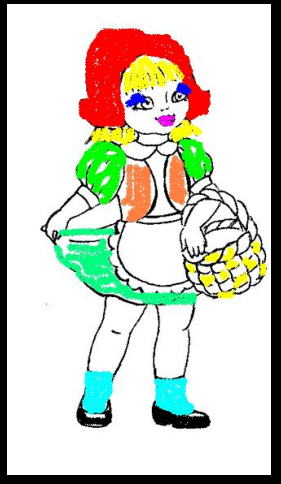

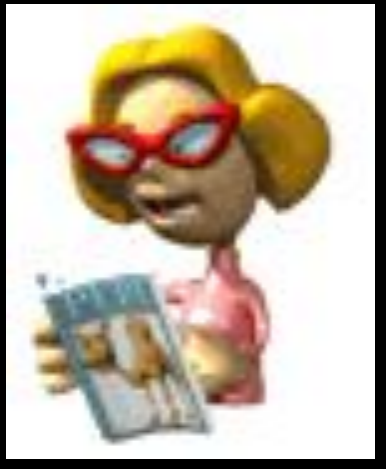

6	5	4	6	5	4	6	5	4	6	5	4	6	5	4

Задача: Пруд

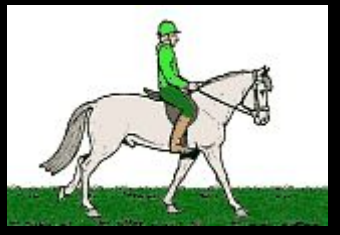

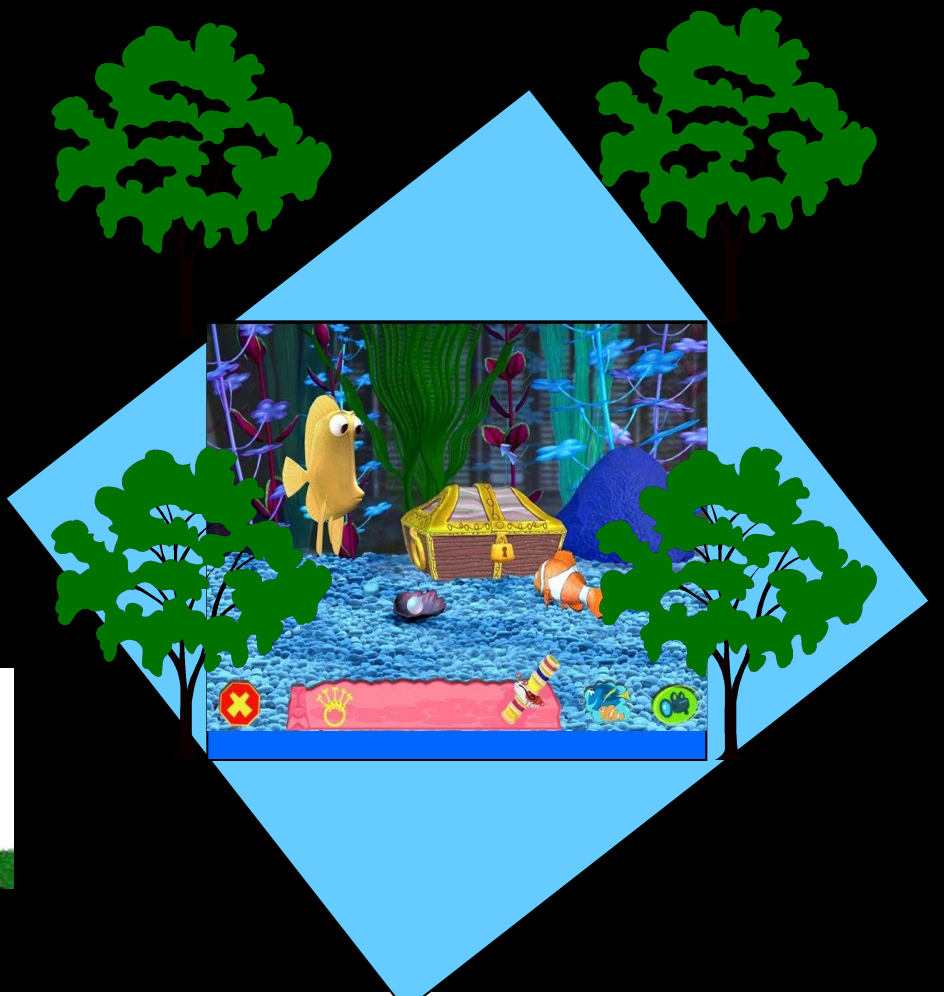

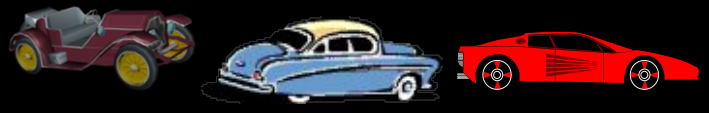

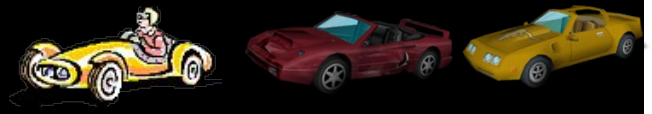

На узкой дороге встретились машины. Дорога была так узка, что разъехаться невозможно. Однако в месте встречи есть заезд, где помещается только 1машина. Помоги разъехаться машинам, чтобы двигаться дальше в том же порядке.

Почти 2 недели ходил охотник по лесу, проверяя капканы. В хижине у него были керосиновая лампа, очаг и дровяная печурка, но у охотника осталась всего 1 спичка.

Как вы думаете, что он зажжет в первую очередь?

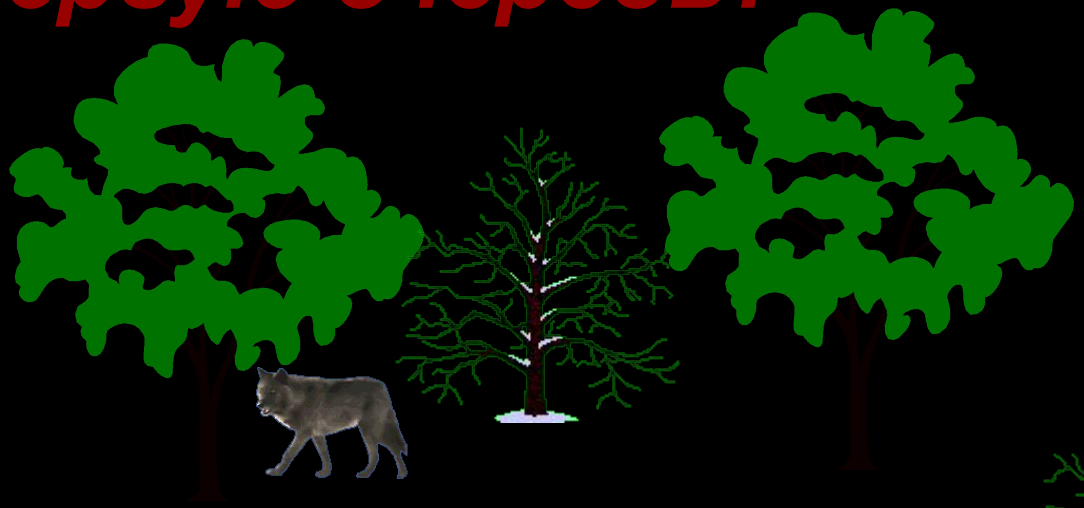

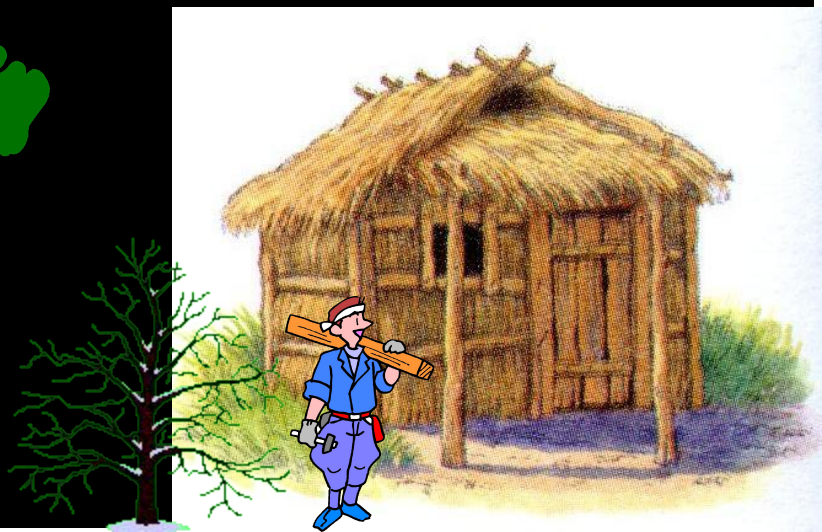

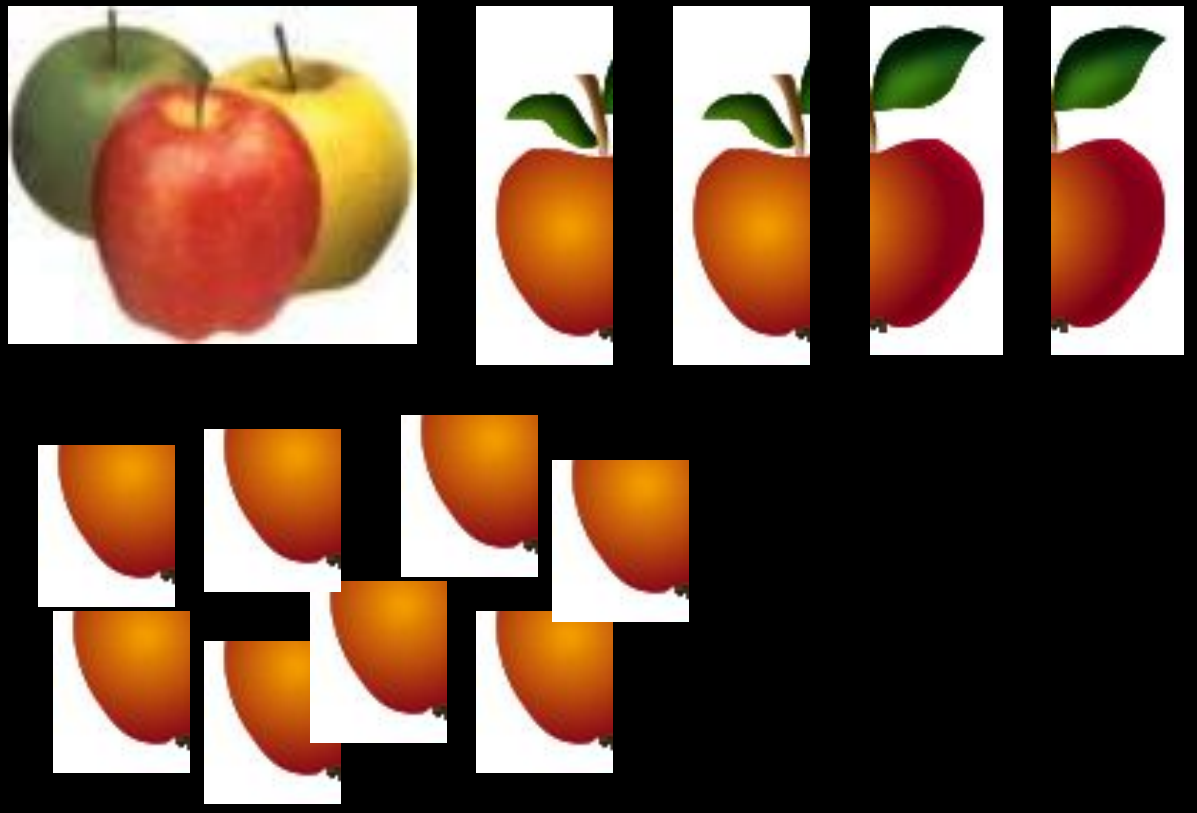

У меня было 3 целых яблока,
4 половинки да 8 четвертинок.
Сколько всего яблок было у меня?