Развитие количественных представлений в подготовительной к школе группе

Программные задачи

Госстандарт

- состав числа из 2-х меньших чисел
- счет 2-ми, 3-ми, 5-ми, 10-ми и т.д.
- операции сложения и вычитания
- пользование элементами условного обозначения (значки, цифры, заменители)

Программа «Детство»

- отношение целого и части на примерах состава числа из 2-х меньших
- деление на 2, 3, 4, 6 частей на примере счета группами
- определять место числа в натуральном ряду
- использовать цифры, монеты, циферблат в бытовых ситуациях
- вычисления методом отсчитывания и присчитывания при решении арифметических задач и примеров

Программа «Радуга»

- считать до 100 и далее
- решать задачи на сложение и вычитание в пределах 20 без перехода на второй десяток
- счет 2-ми, 3-ми, 5-ми, 10-ми и сотнями
- записывать 2-х значные и 3-х значные числа, читать их
- сравнивать 2-х и 3-х -значные числа
- уметь раскладывать числа на разрядные слагаемые

Программа « Развитие»

- формирование представлений о количественных отношениях, используя при этом знаки «‹ ›», «=», ось с нулевой отметкой
- формирование умения считать двойками, тройками,5-ми
- формировать представление о числовом ряде в пределах 10, используя круги Эйлера, эллипсы
- формировать представление о составе числа от 3 до 10 из 2- х меньших чисел.
- при сравнении чисел использовать графики, модели, предметы и заменители.
- формировать представление о числах 2-го десятка
- обучать решению арифметических задач

«Зайчики и морковочки»

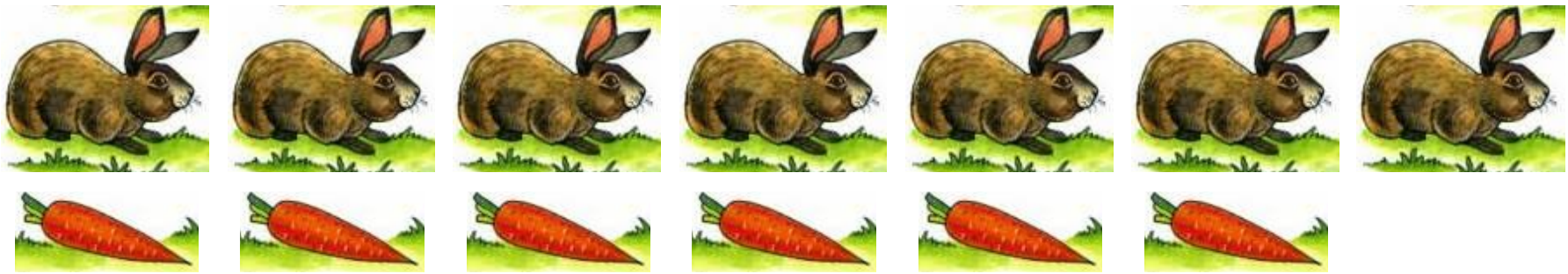

✔ Пересчитать и сравнить по количеству большие и маленькие шары

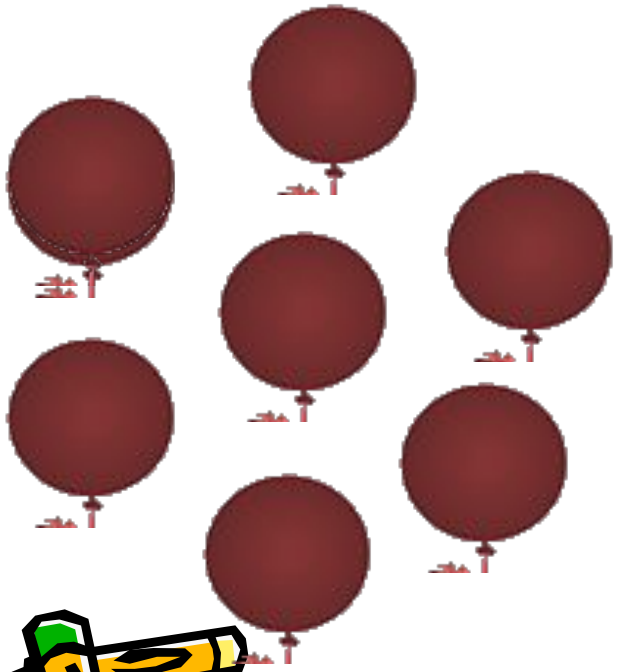

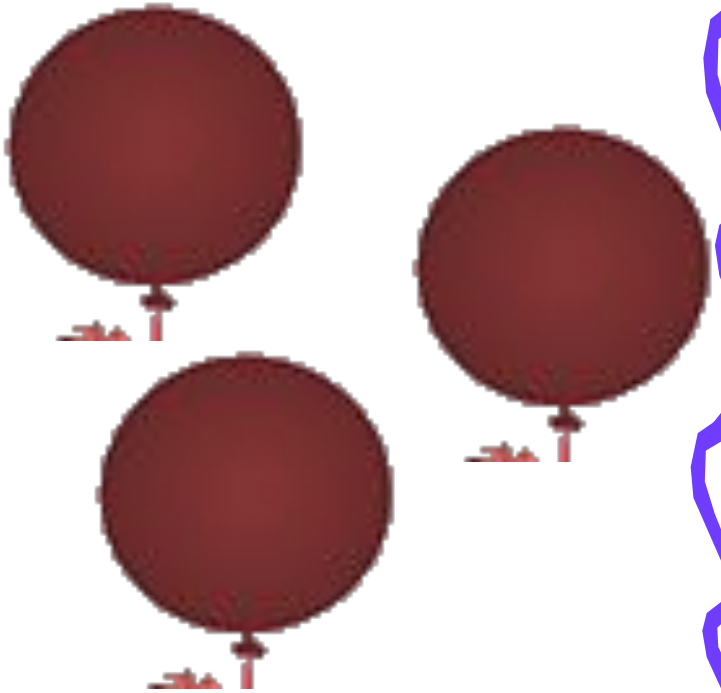

Порядковый счет

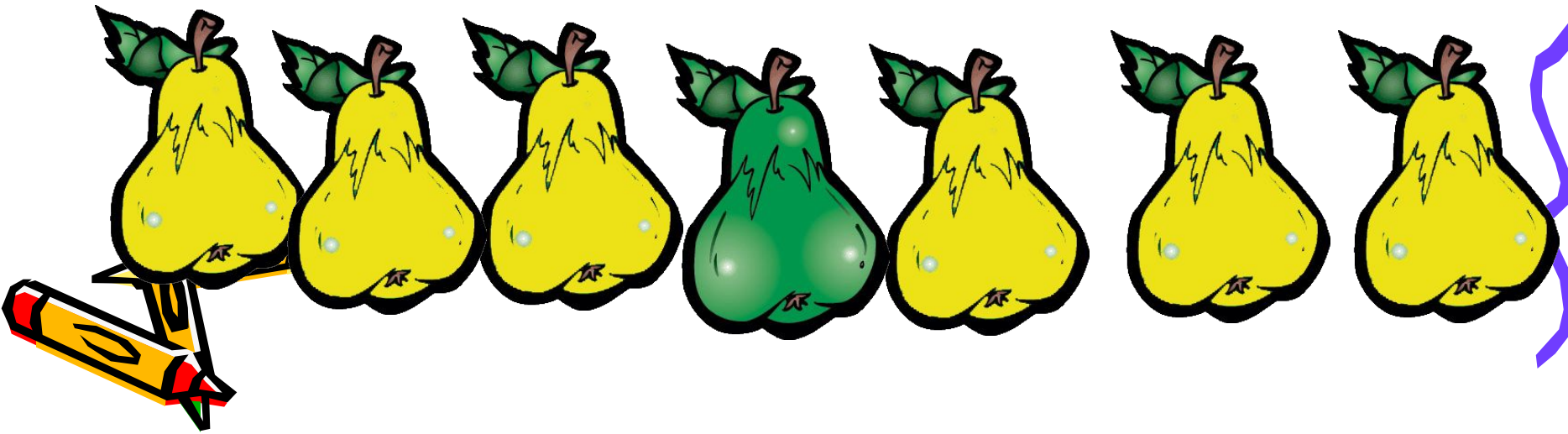

–Посчитайте, сколько груш? Все ли груши одинаковые?
-А на котором месте груша зелёного цвета?
-Нужно посчитать, посмотрите – как: первая, вторая и т.д.
Считать не нужно до конца.
Игровое упражнение: предложить закрыть глаза детям, переставить груши и спросить, что изменилось.

<u>Усложнение:</u> считать слева направо и справа налево.
Вывод: порядковый номер зависит от направления счёта

Под которой ёлочкой спрятался зайка?

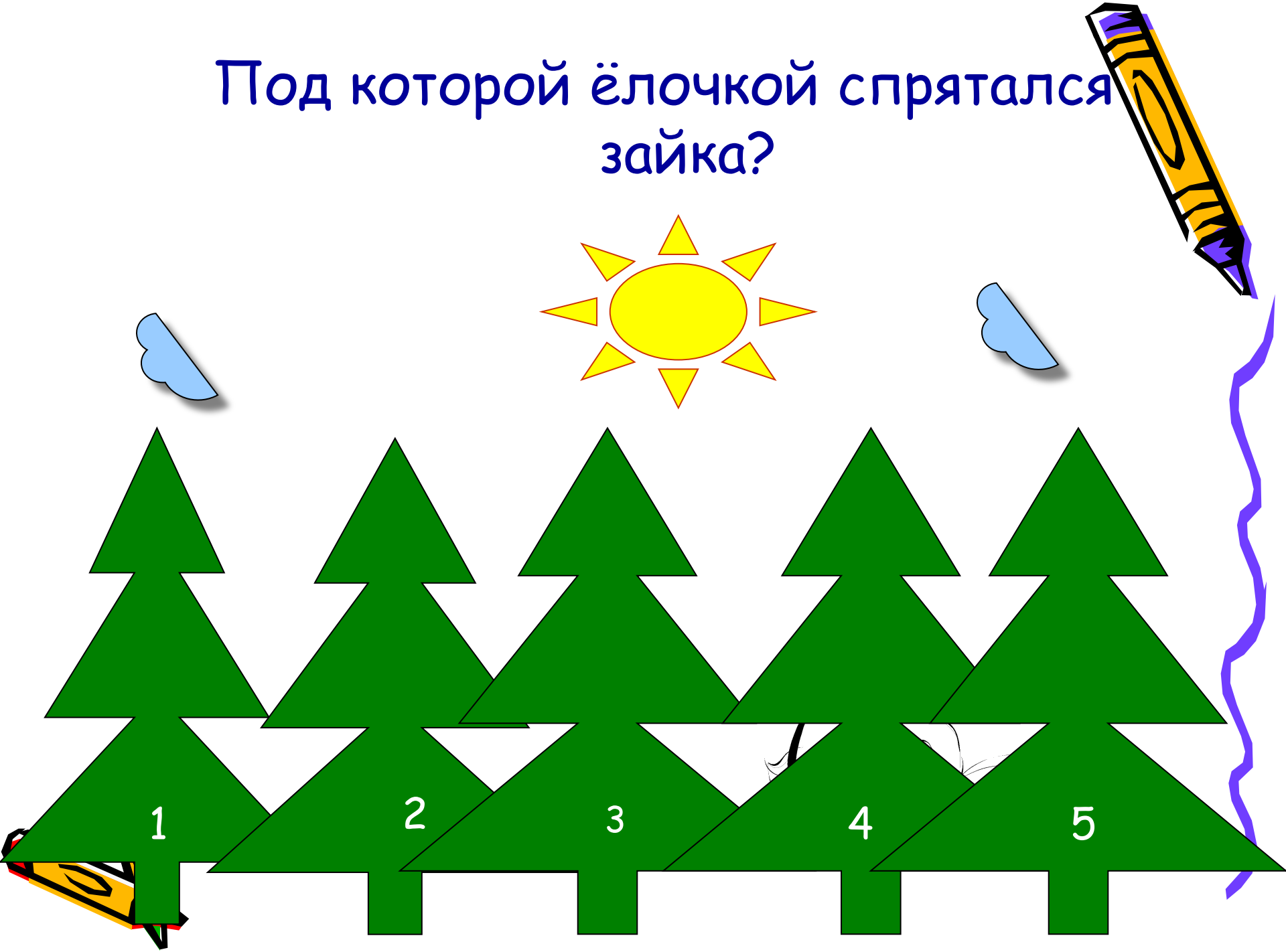

Состав числа из 2-х меньших

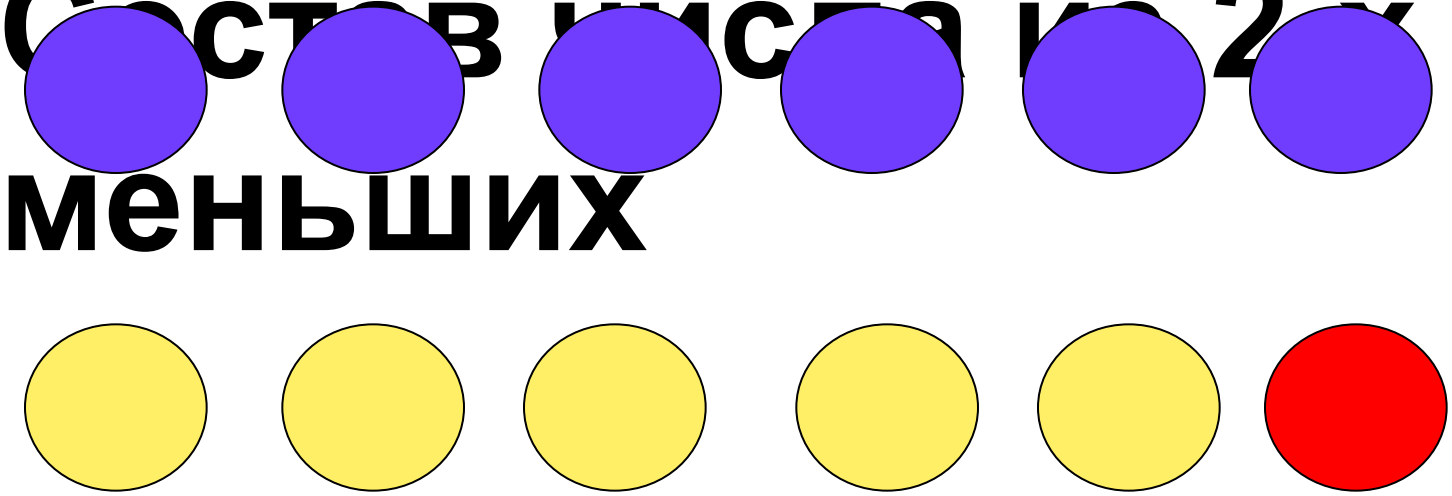

Состав числа 5 из двух меньших

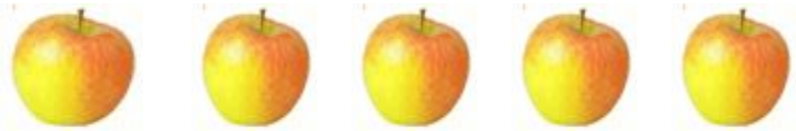 = 5

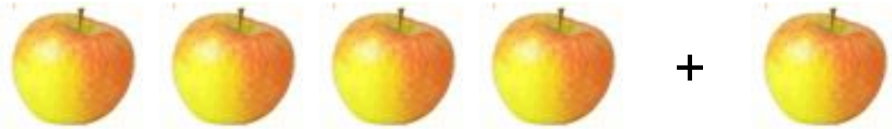 + = 5

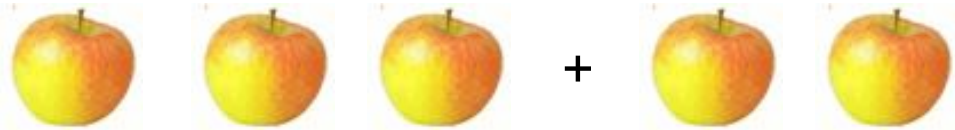 + = 5

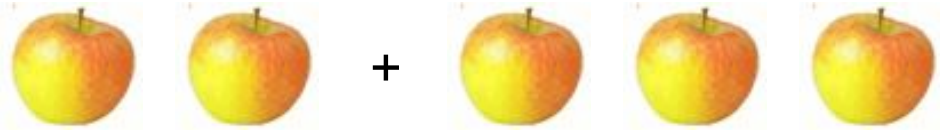 + = 5

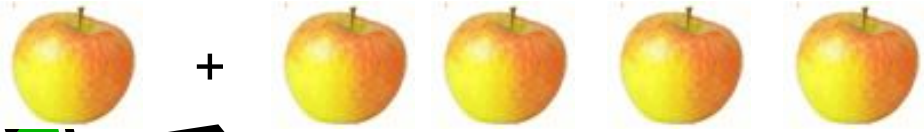 + = 5

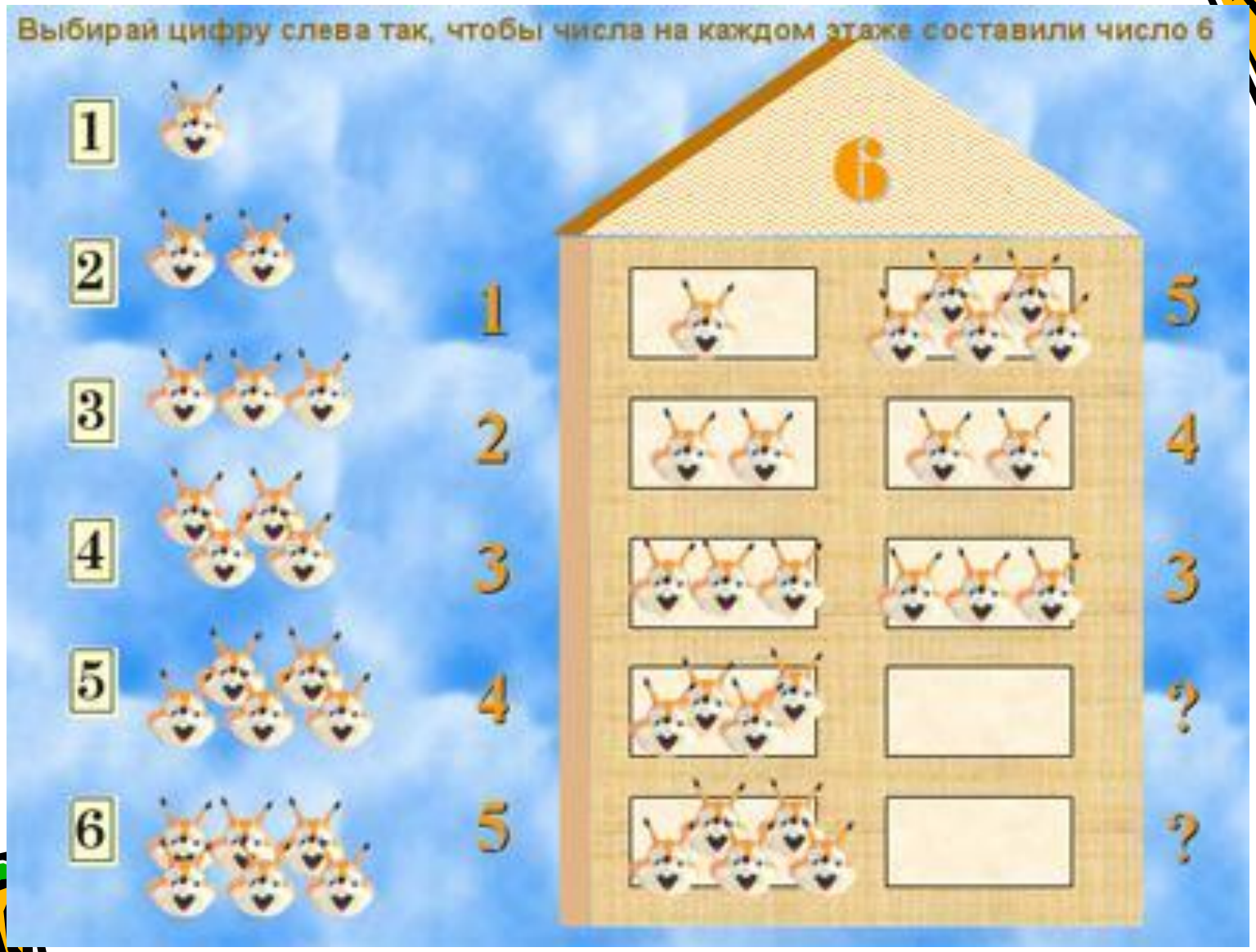
Выбирай цифру слева так, чтобы числа на каждом этаже составили число 6
1
2
3
4
5
6
6
1
2
3
4
5
5
4
3
?
?

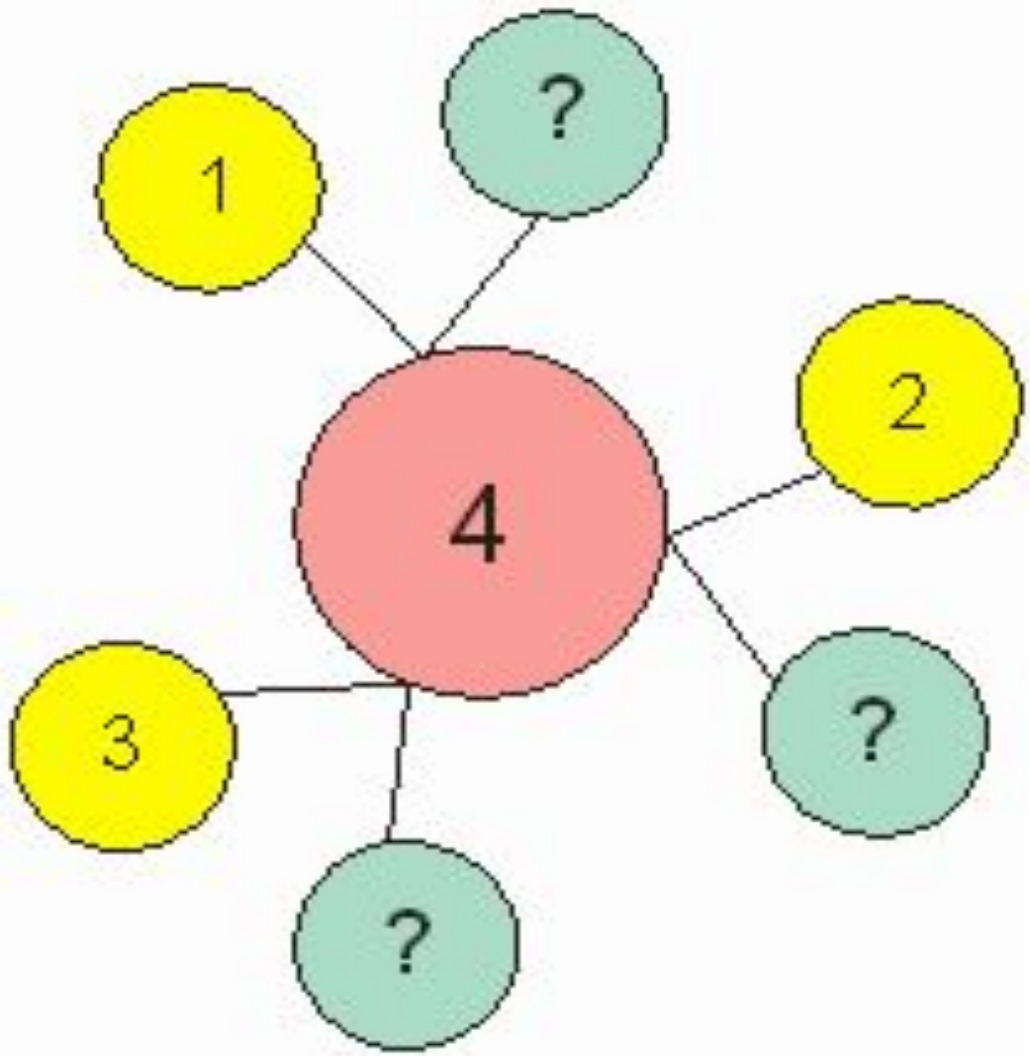

Подбери число, чтобы в сумме получилось число 4

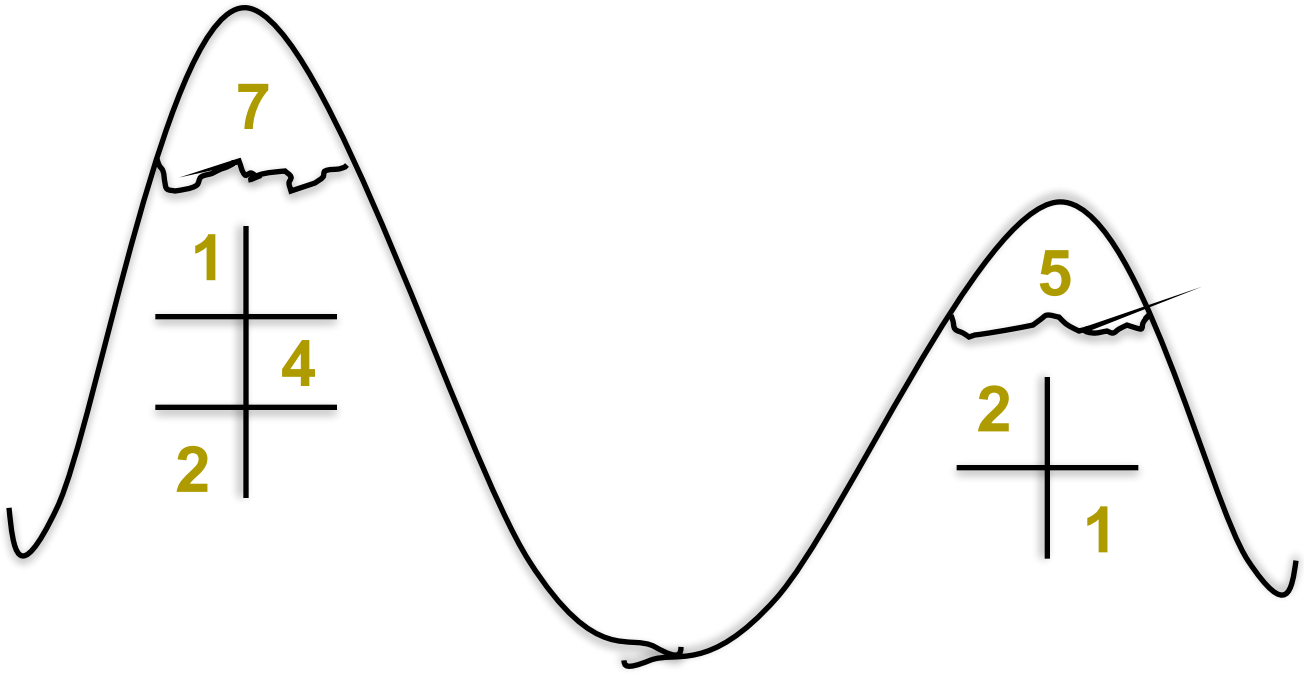

✔ «В горах». Вывешивается плакат, при выполнении задания используются магнитные цифры. Детям объясняется, что каждая из гор имеет свою высоту и предлагается заполнить пропуски магнитными цифрами.

Числовой котик

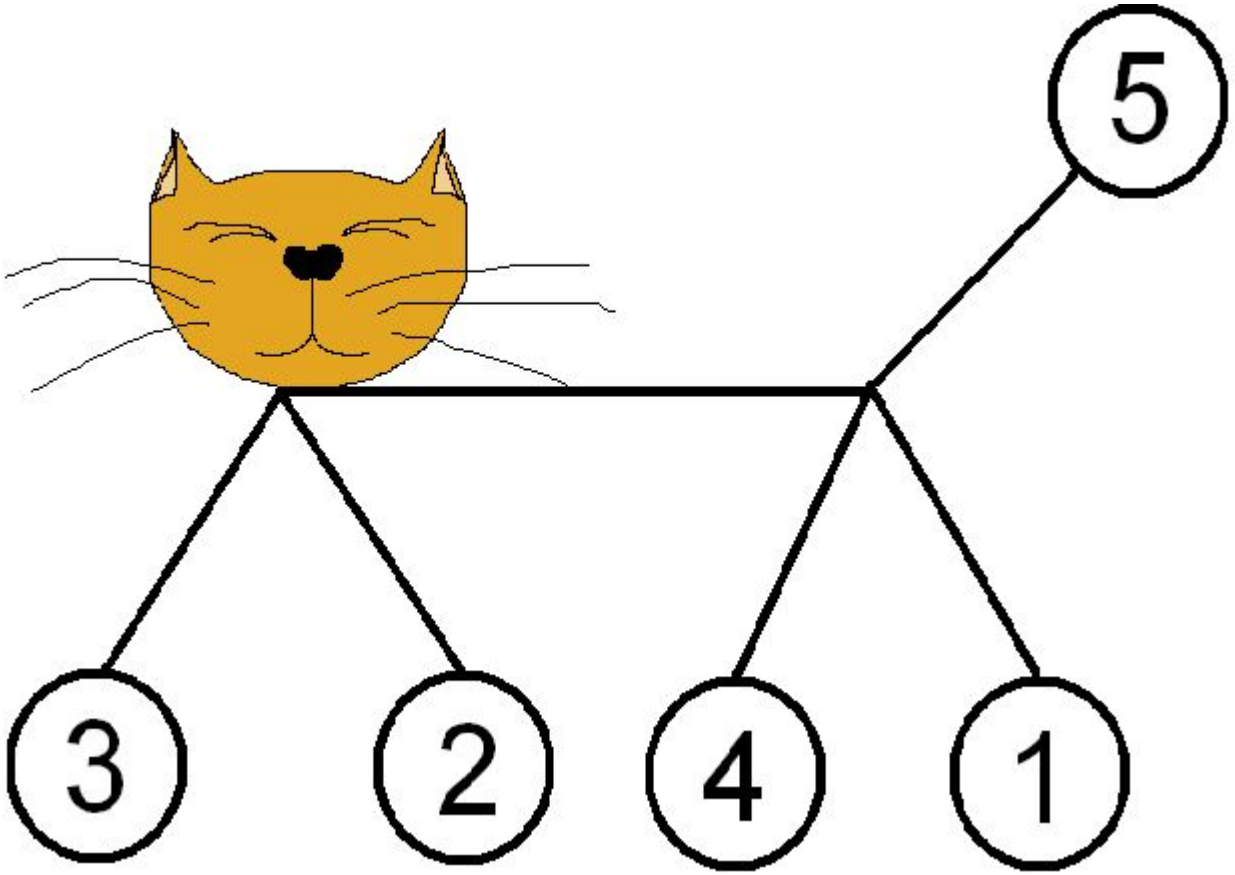

Тучка

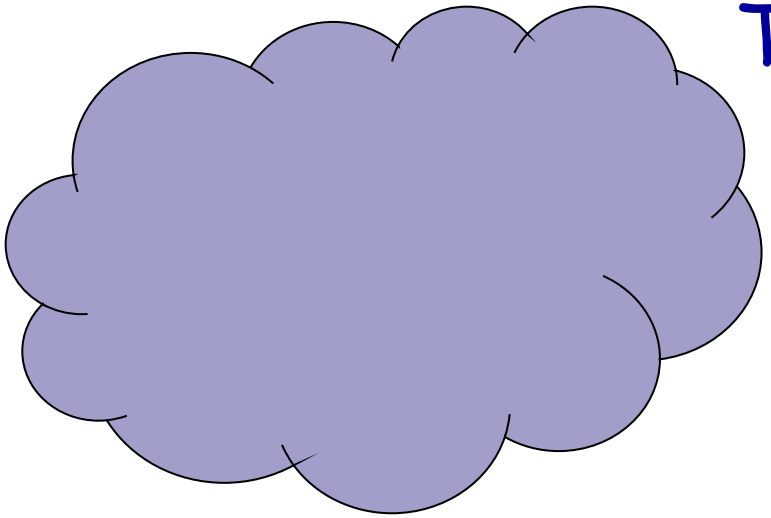

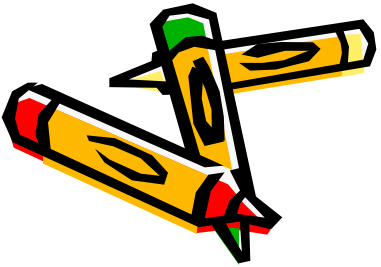

Построй поезд

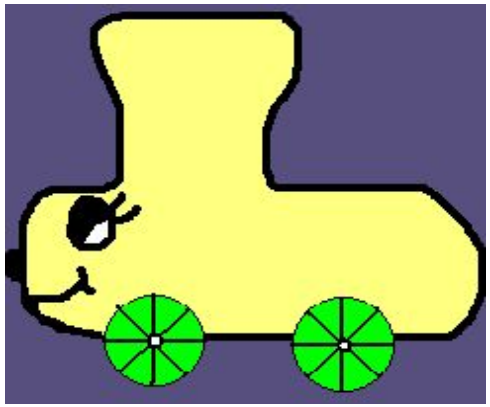

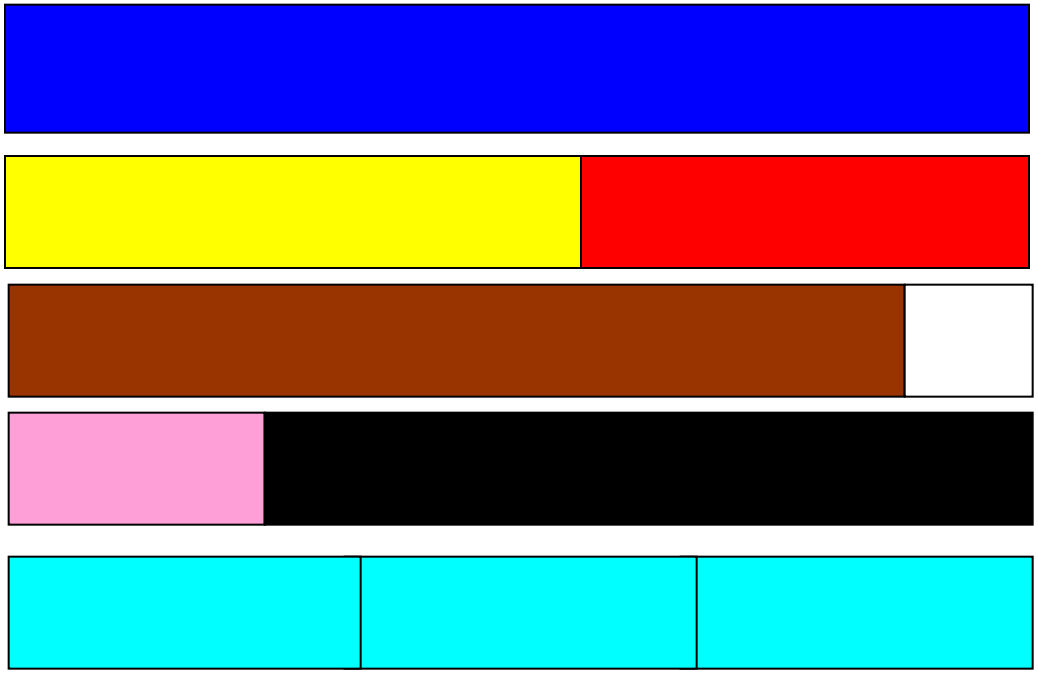

Разложи фигуры в мешки (фигуры Эрдниева М.П.)

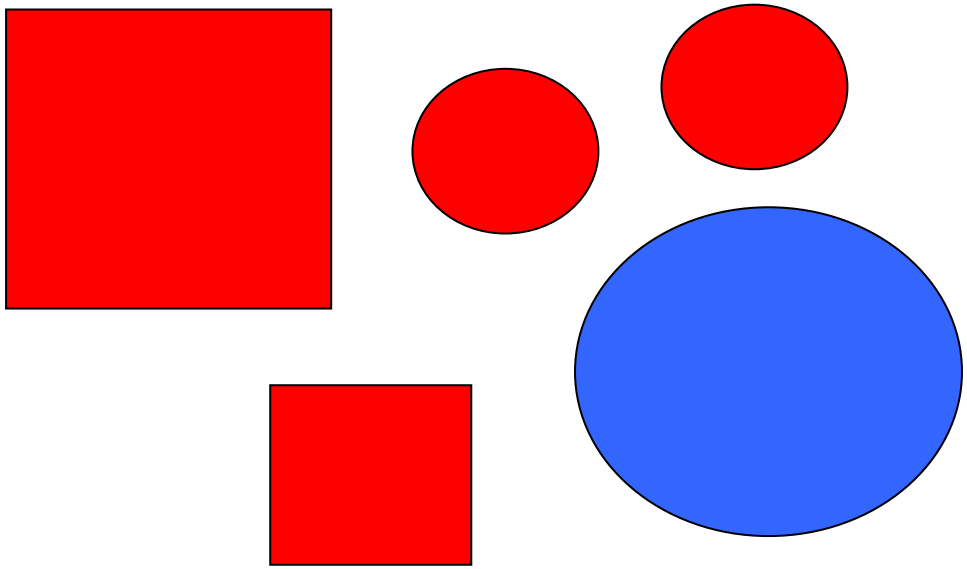

Обратный счёт

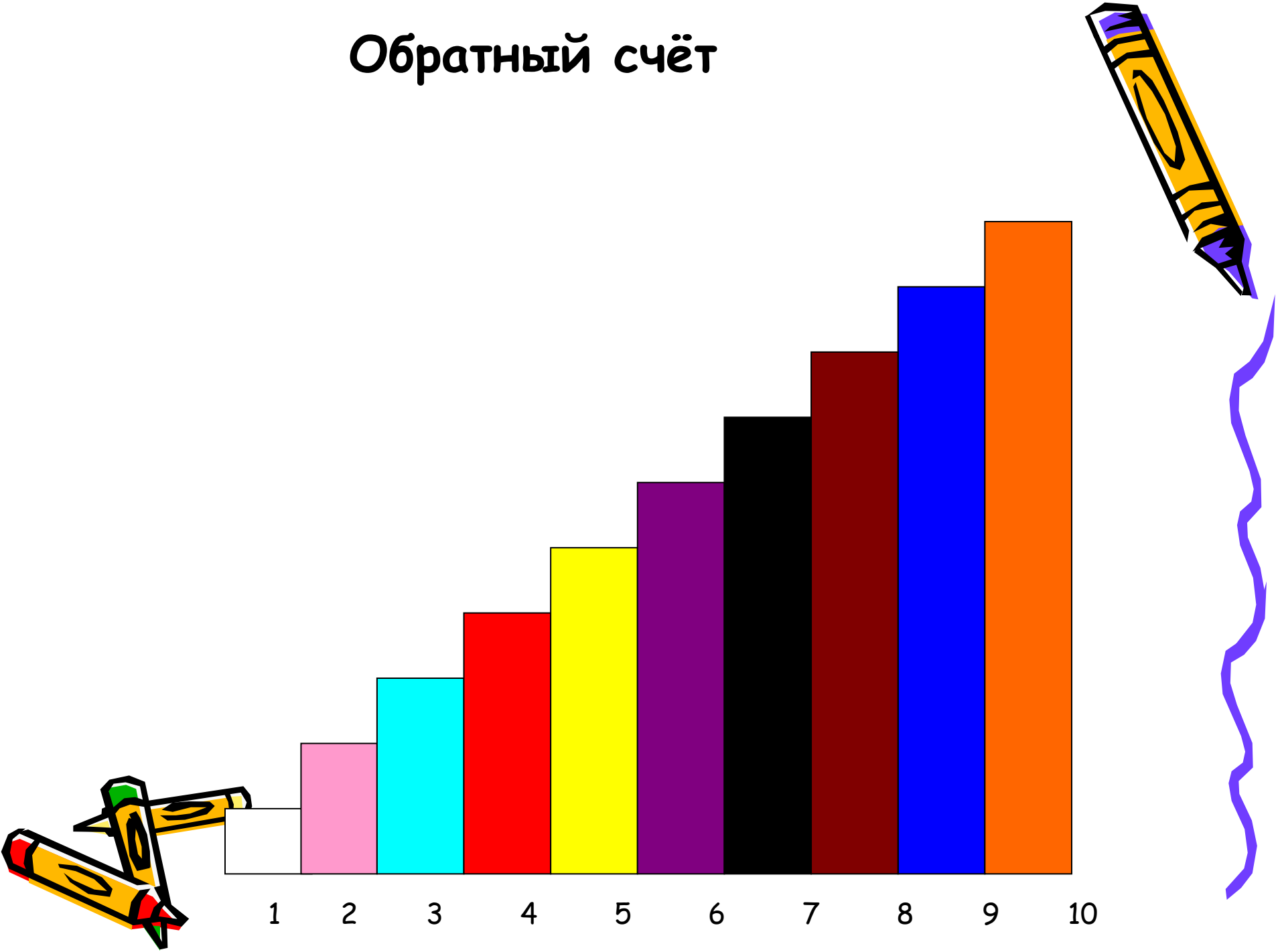

✔ Детям предлагается посчитать, сколько смайликов и запомнить их количество. Один смайлик убежал. Сколько стало смайликов? И так до единицы.

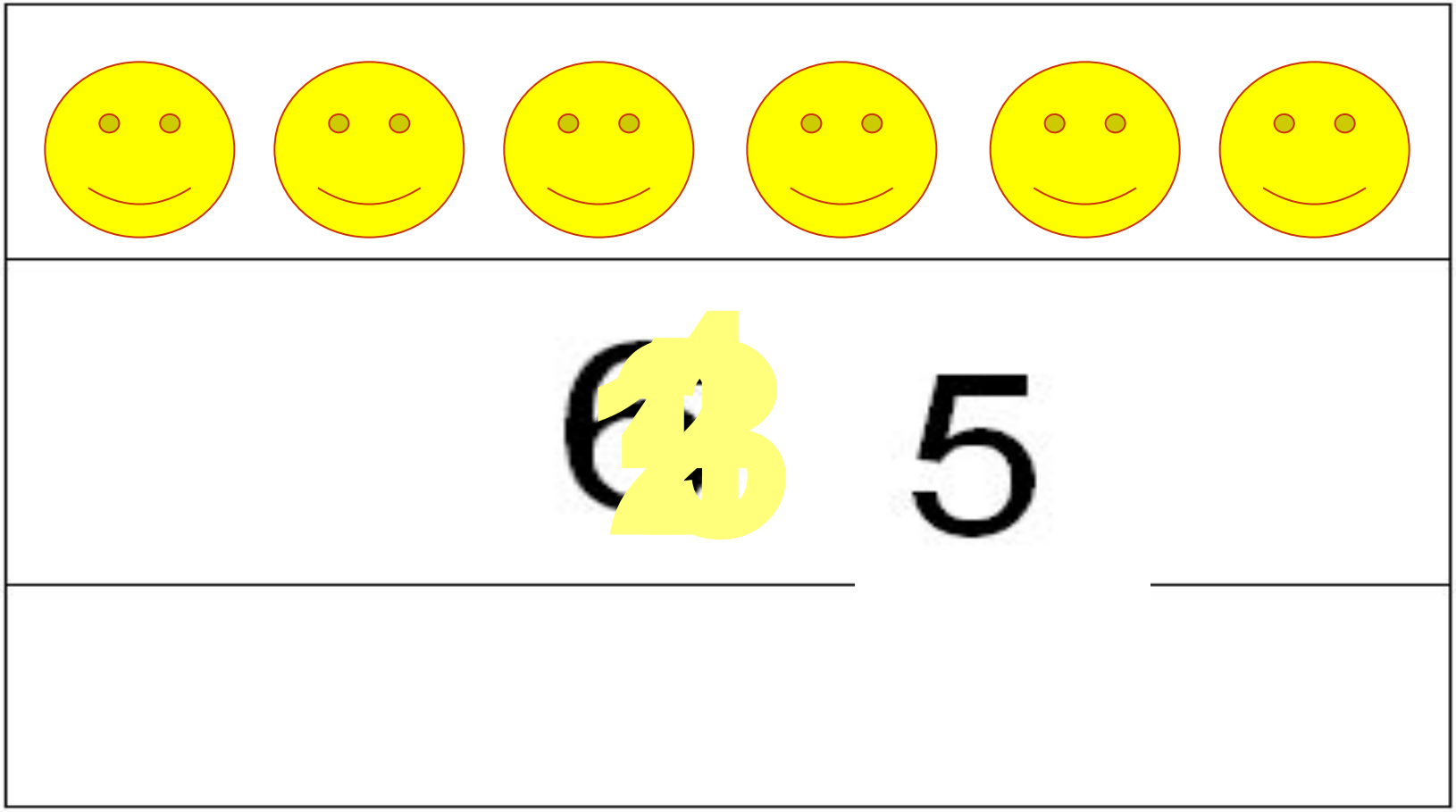

✔ «Числовая лесенка».

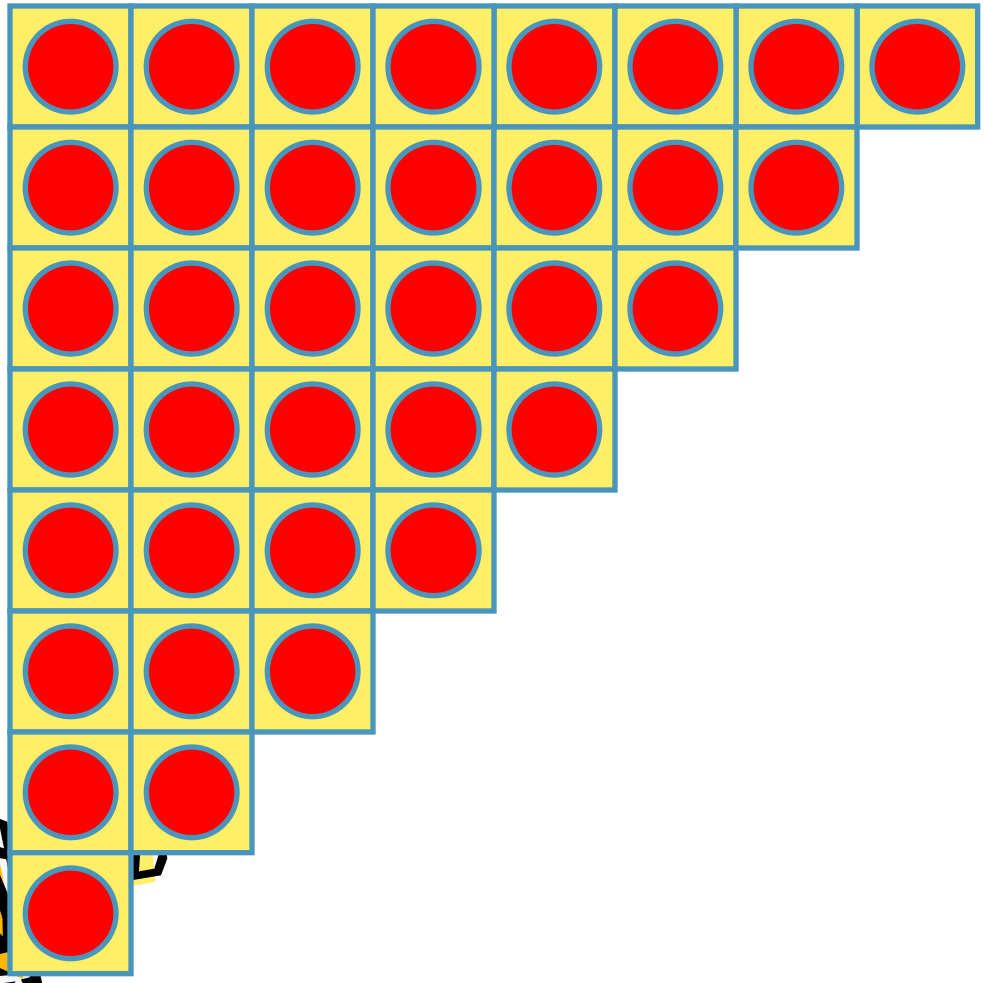

Логическое дерево

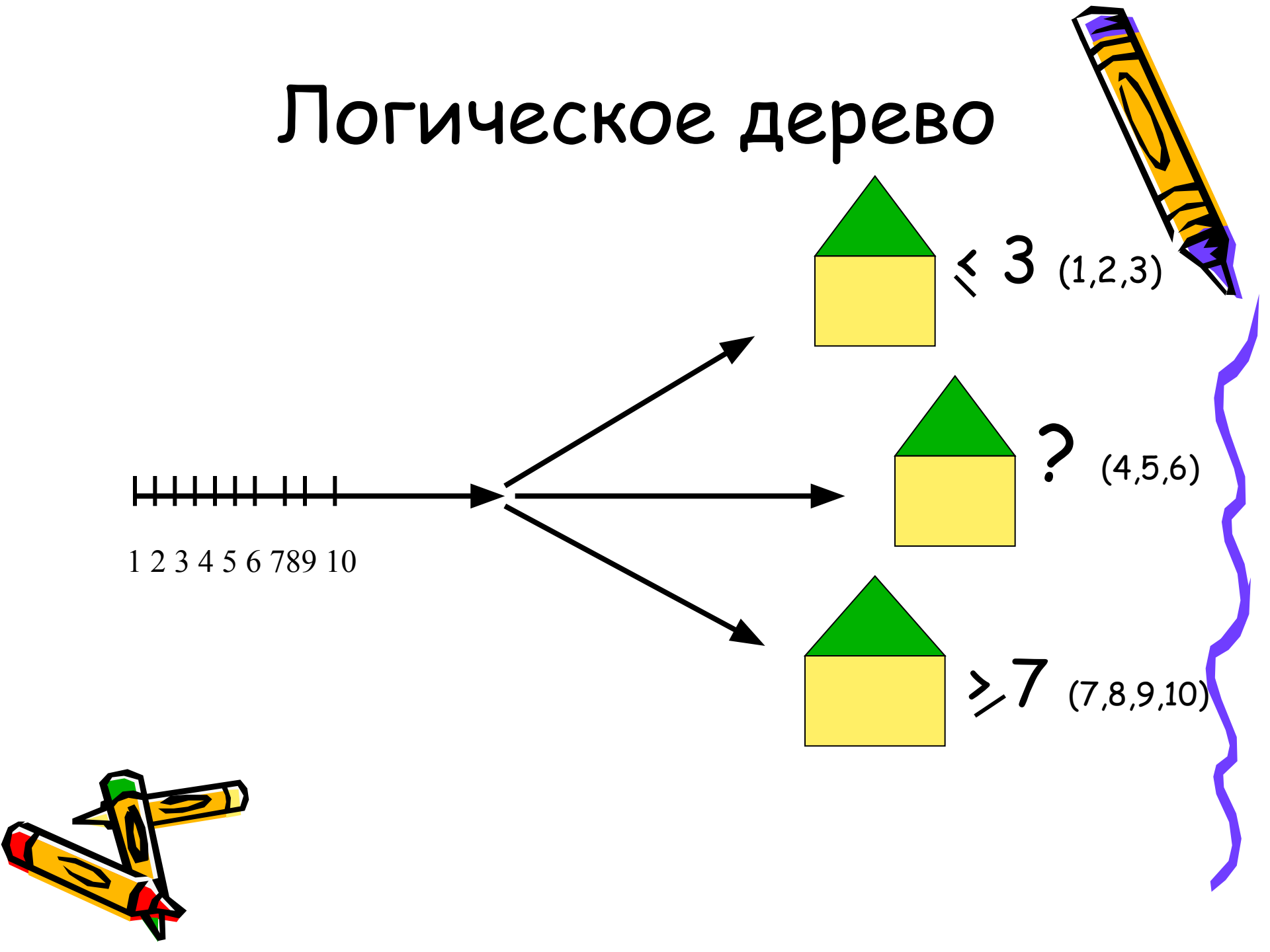

Использование цифровых знаков

Задание: пересчитать предметы в множестве и выложить с помощью карточек

$8 = 8$	$8 < 9$
$8 \neq 7$	$8 \neq 9$
$8 > 7$	$9 > 8$

Сравнение двух множеств

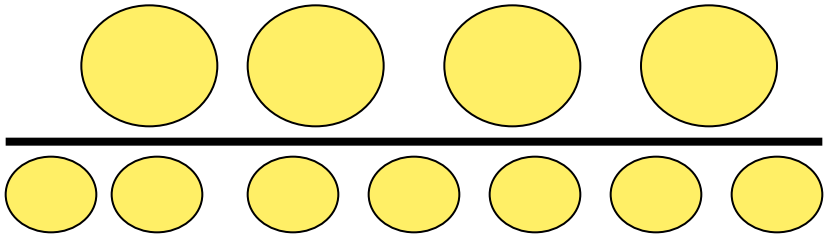

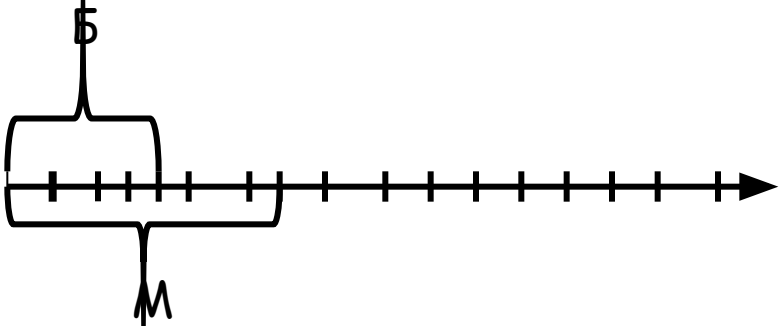

Задача: каких мячей большей? На сколько? Установить соответствие:

Сколько получится столов и стульев из 12 заготовок, если на 1 стул- 2 заготовки, а на 1 стол- 4 заготовки

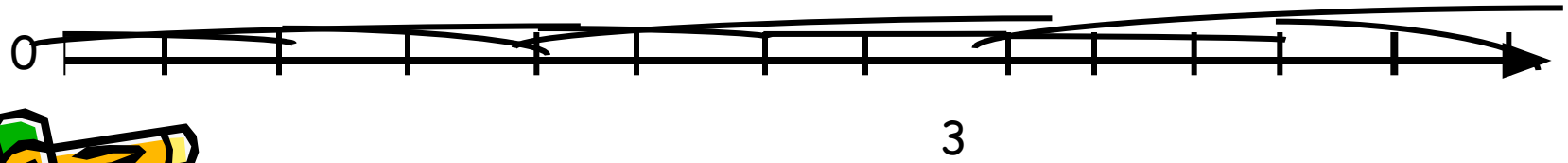

Круги Эйлера

Нахождение чисел в заданных пределах

Числовой ряд

1 2 3 4 5 6 7 8 9 10

≤ 3; > 5

Числовой ряд

1 2 3 4 5 6 7 8 9 10

> 3; ≤ 5