Безопасное колесо

Знатоки правил дорожного движения

Тренинг 2

Вопрос № 1

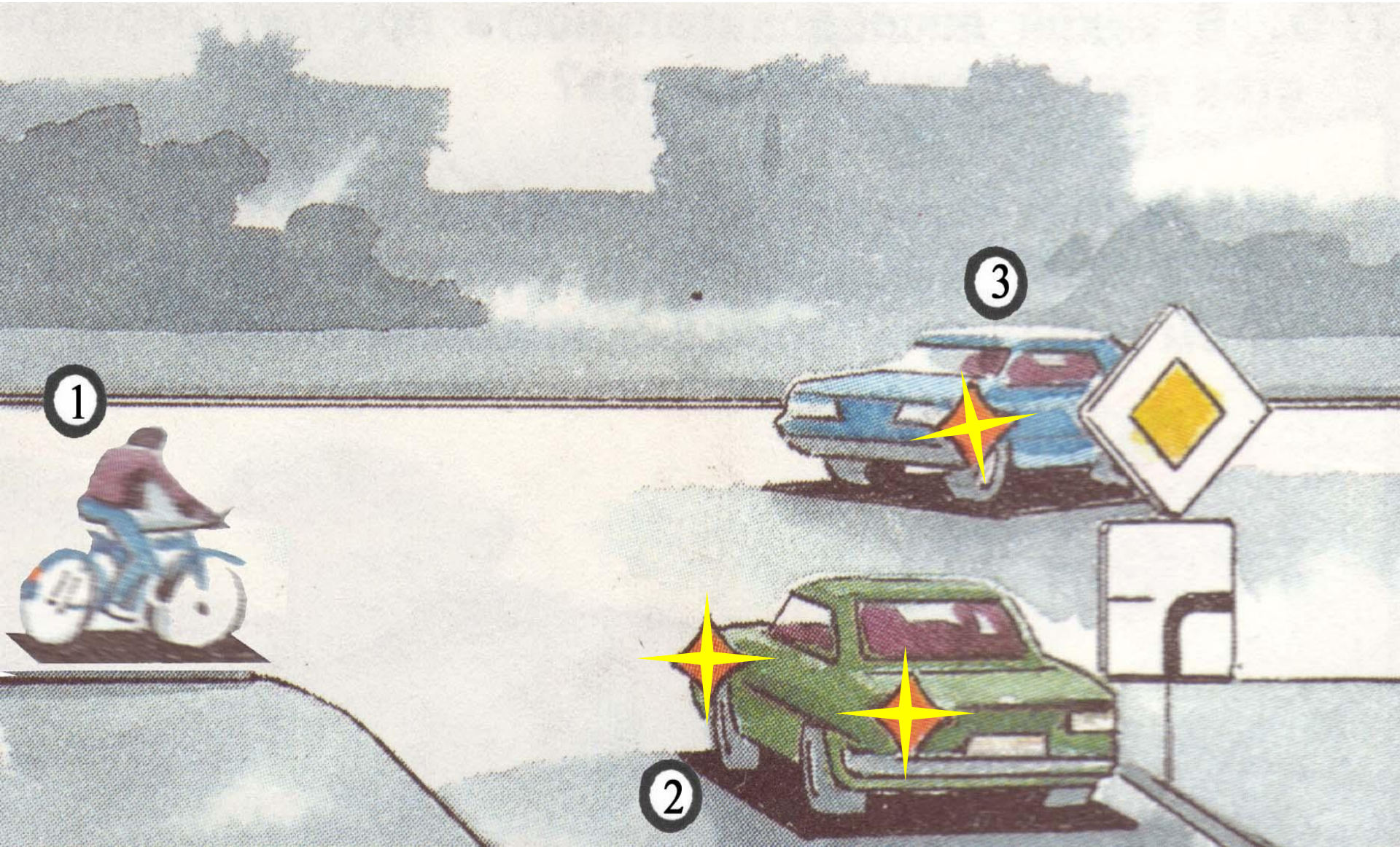

- В какой последовательности должны проехать перекресток транспортные средства?

Вопрос № 1

В какой последовательности должны проехать перекресток транспортные средства?

Вопрос № 2

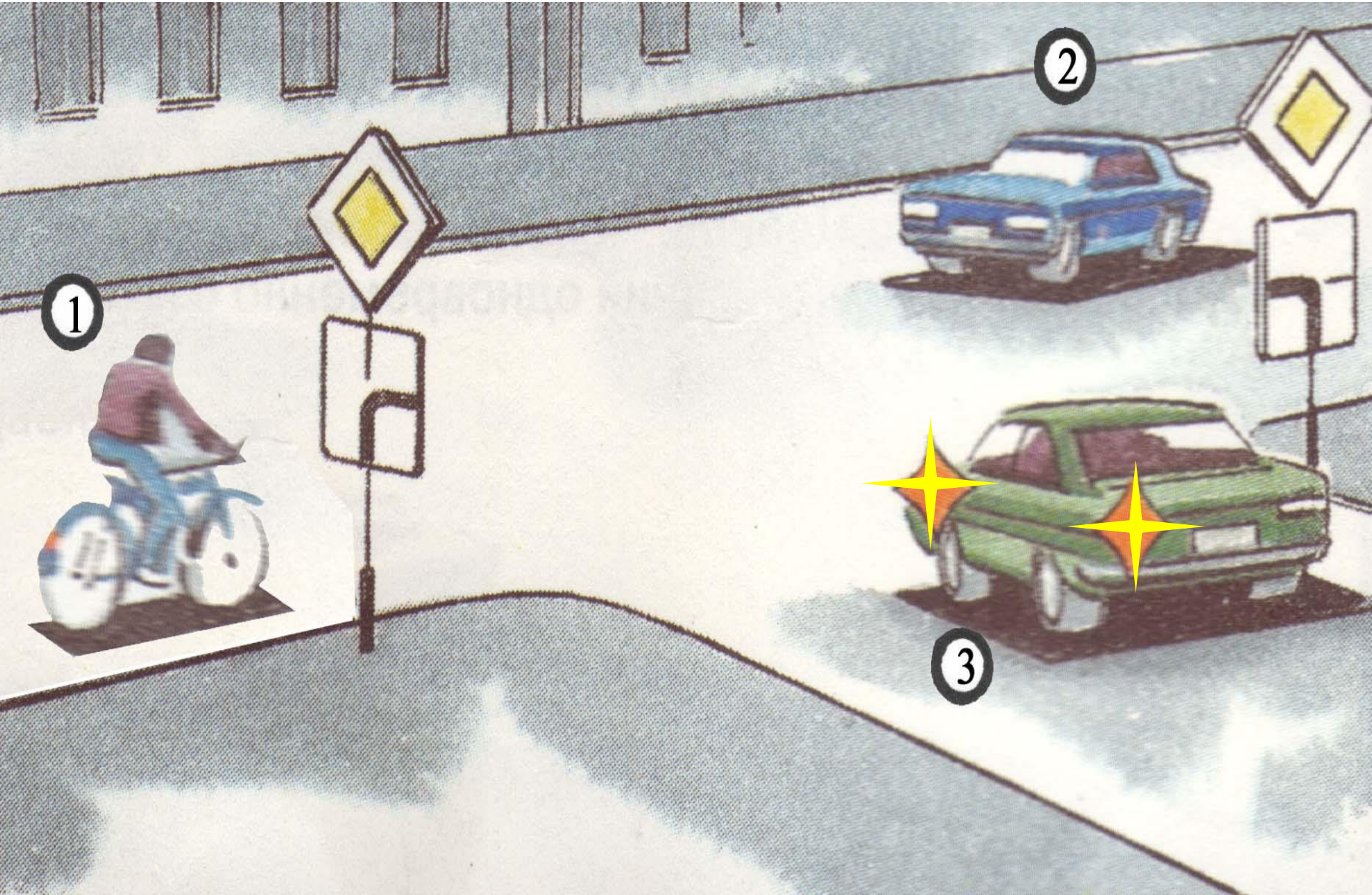

Кто проедет перекресток вторым?

Вопрос № 2 .

Кто проедет перекресток вторым?

Вопрос № 3

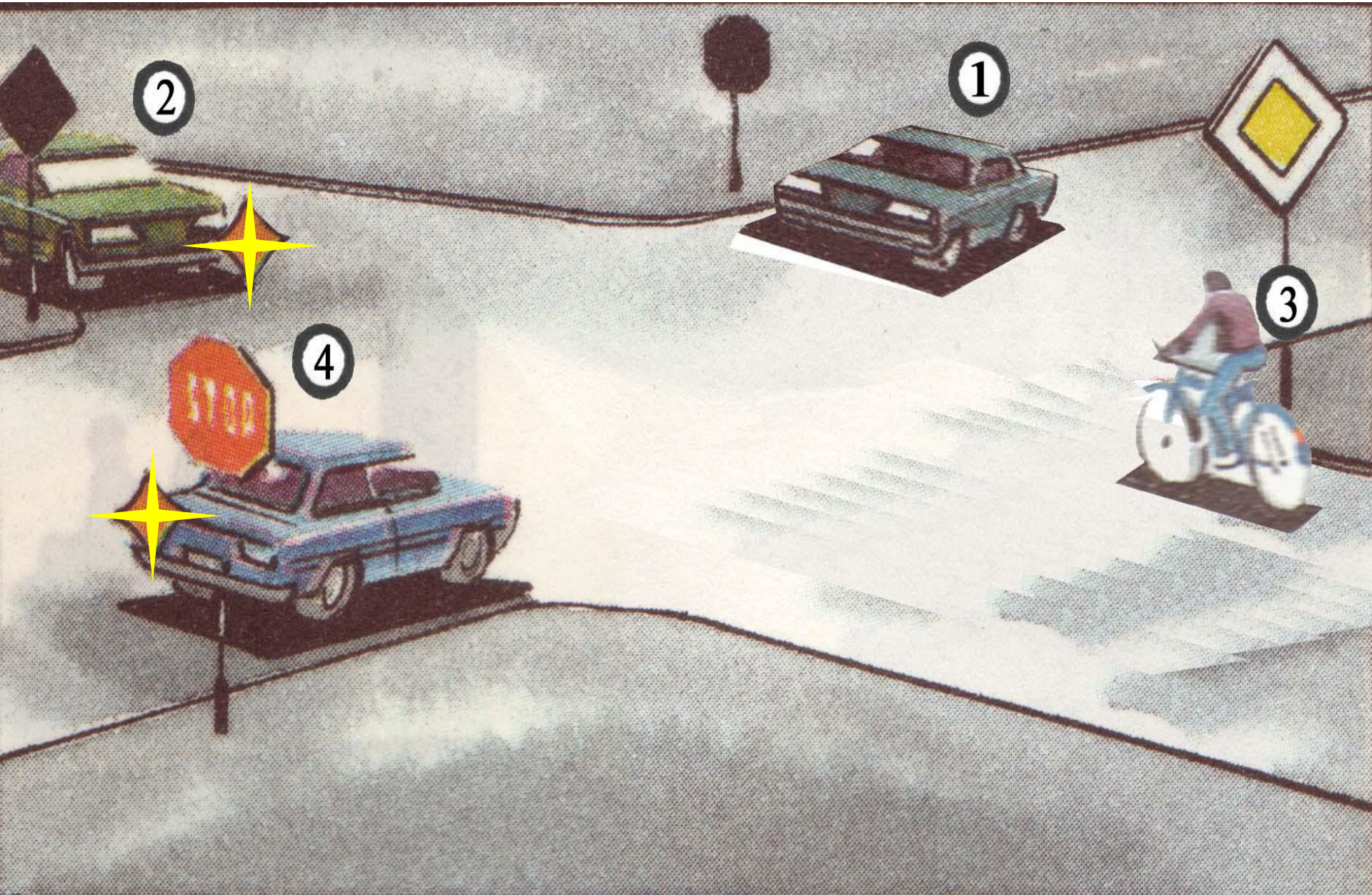

- Кто проедет перекресток третьим?

Вопрос № 3 .

Кто проедет перекресток третьим?

Вопрос № 4

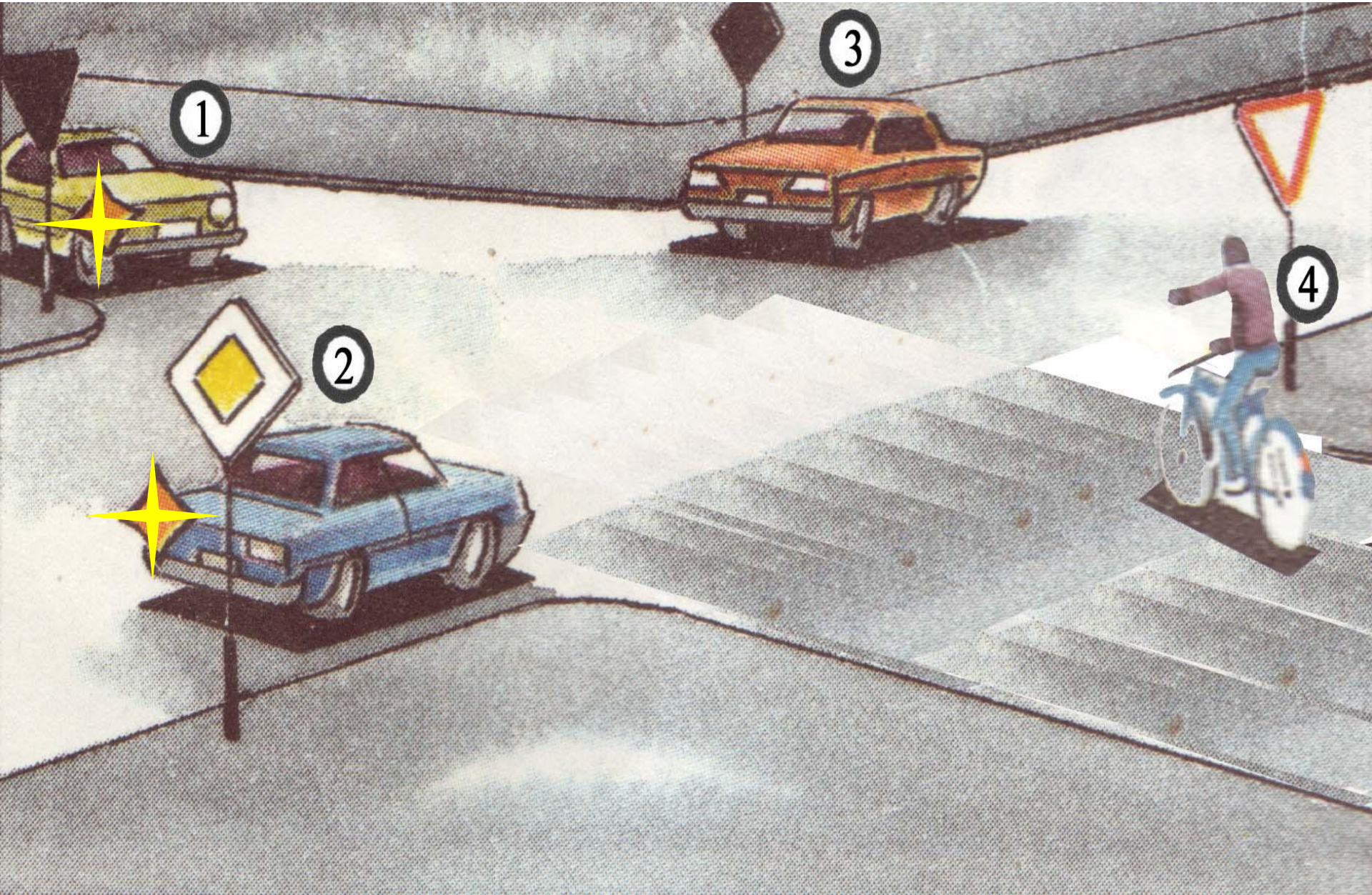

- Определите порядок проезда перекрестка

Вопрос № 4 .
Определите порядок проезда перекрестка

Вопрос № 5

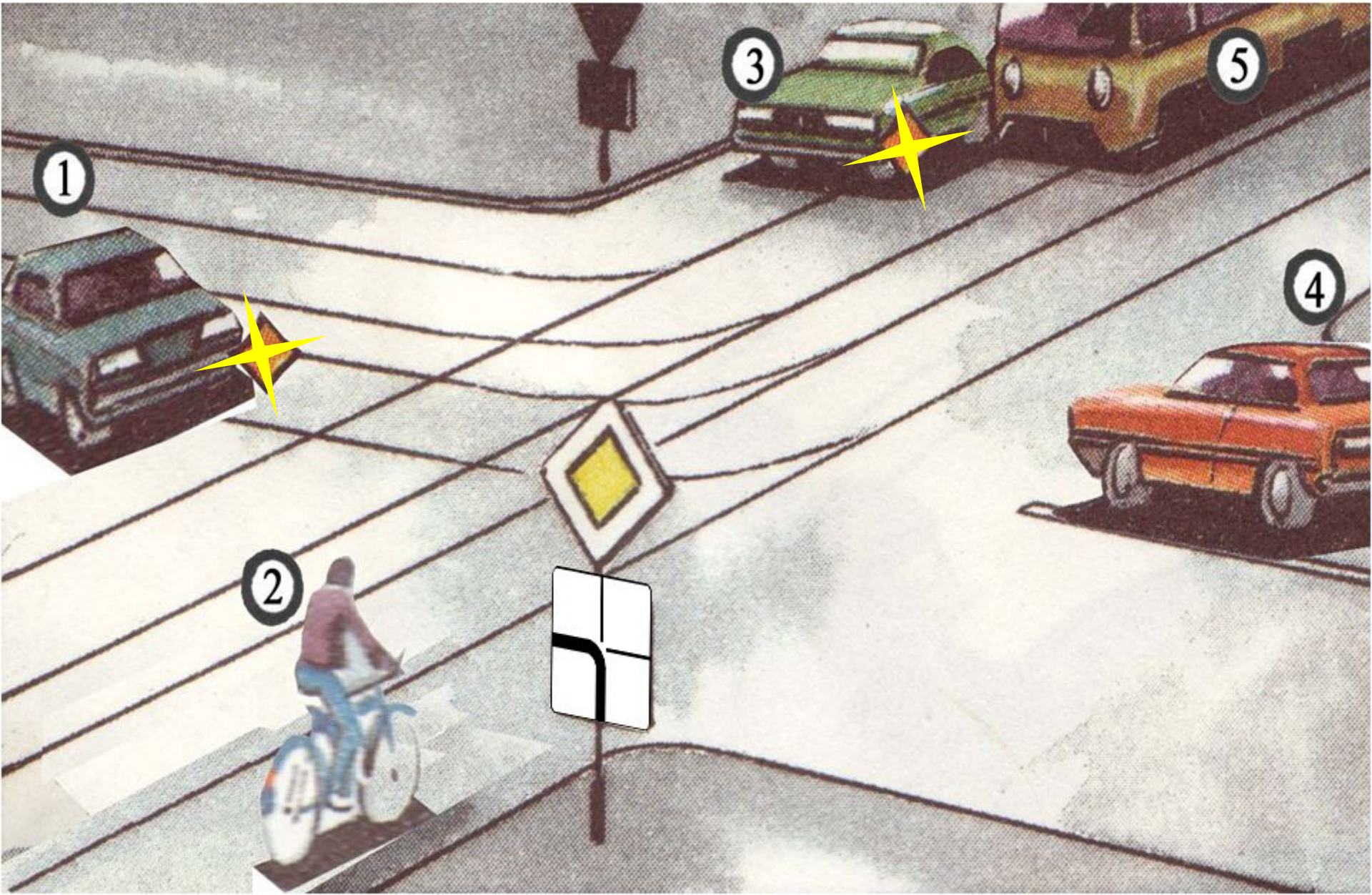

- Определите кто проедет перекресток последним?

Вопрос № 5 .
Определите кто проедет перекресток последним?

Вопрос № 6

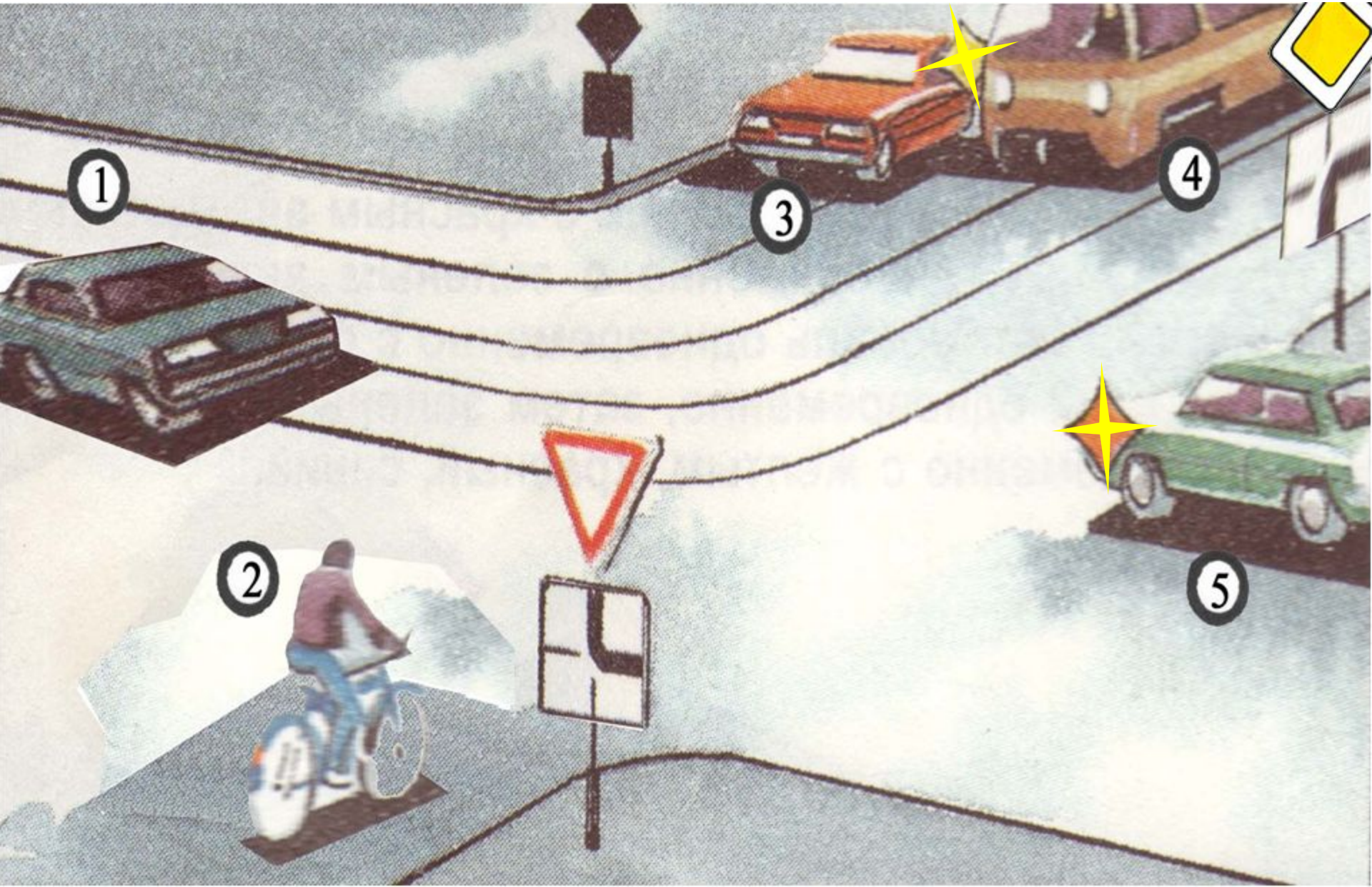

- Кому должен уступить дорогу велосипедист?

Вопрос № 6 .

Кому должен уступить дорогу велосипедист?

Вопрос № 7

Определите кому движение разрешено?

Вопрос № 7 .

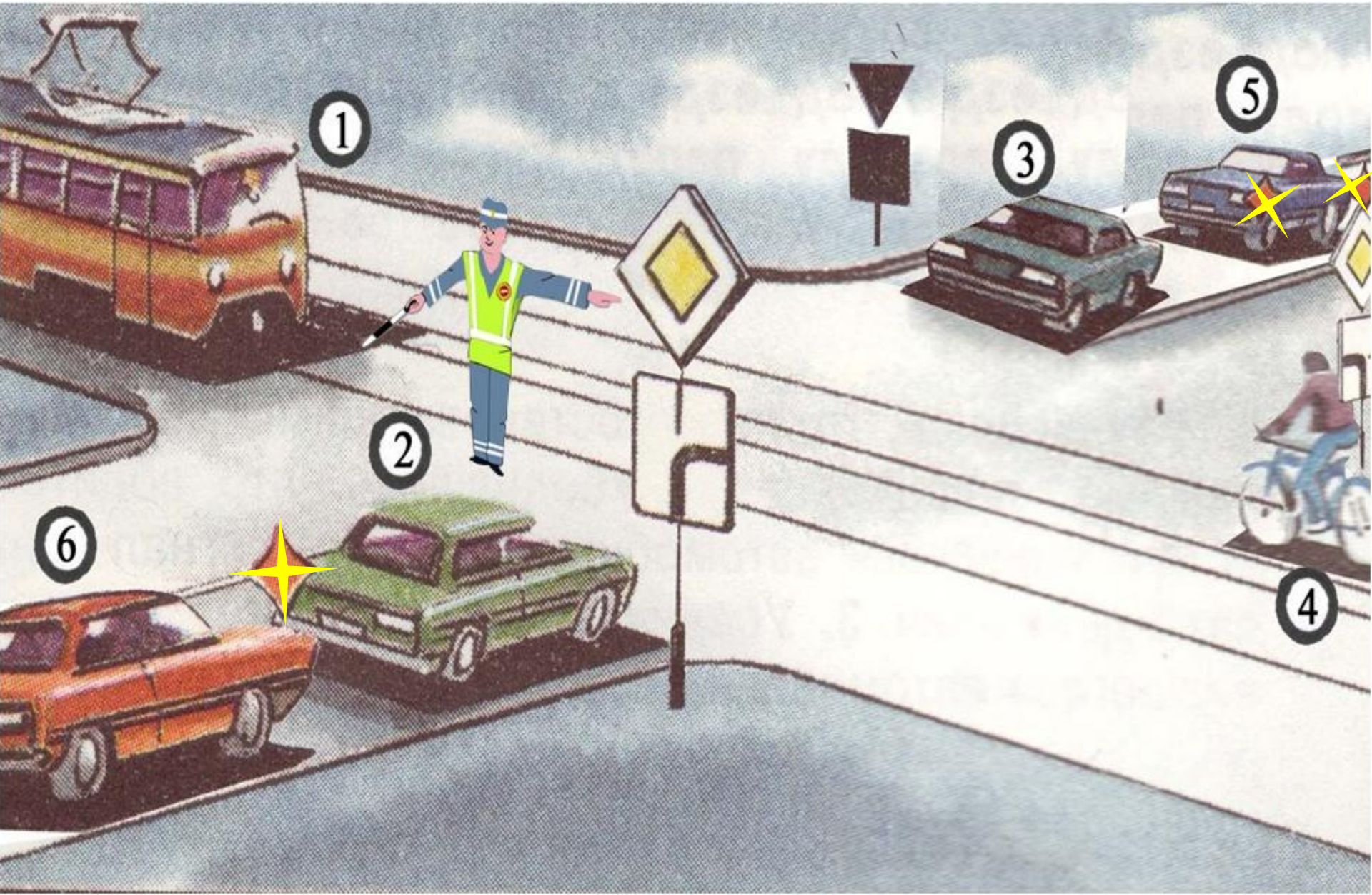

Определите кому движение разрешено?

Вопрос № 8

- Определите кому движение запрещено?

Вопрос № 8 .

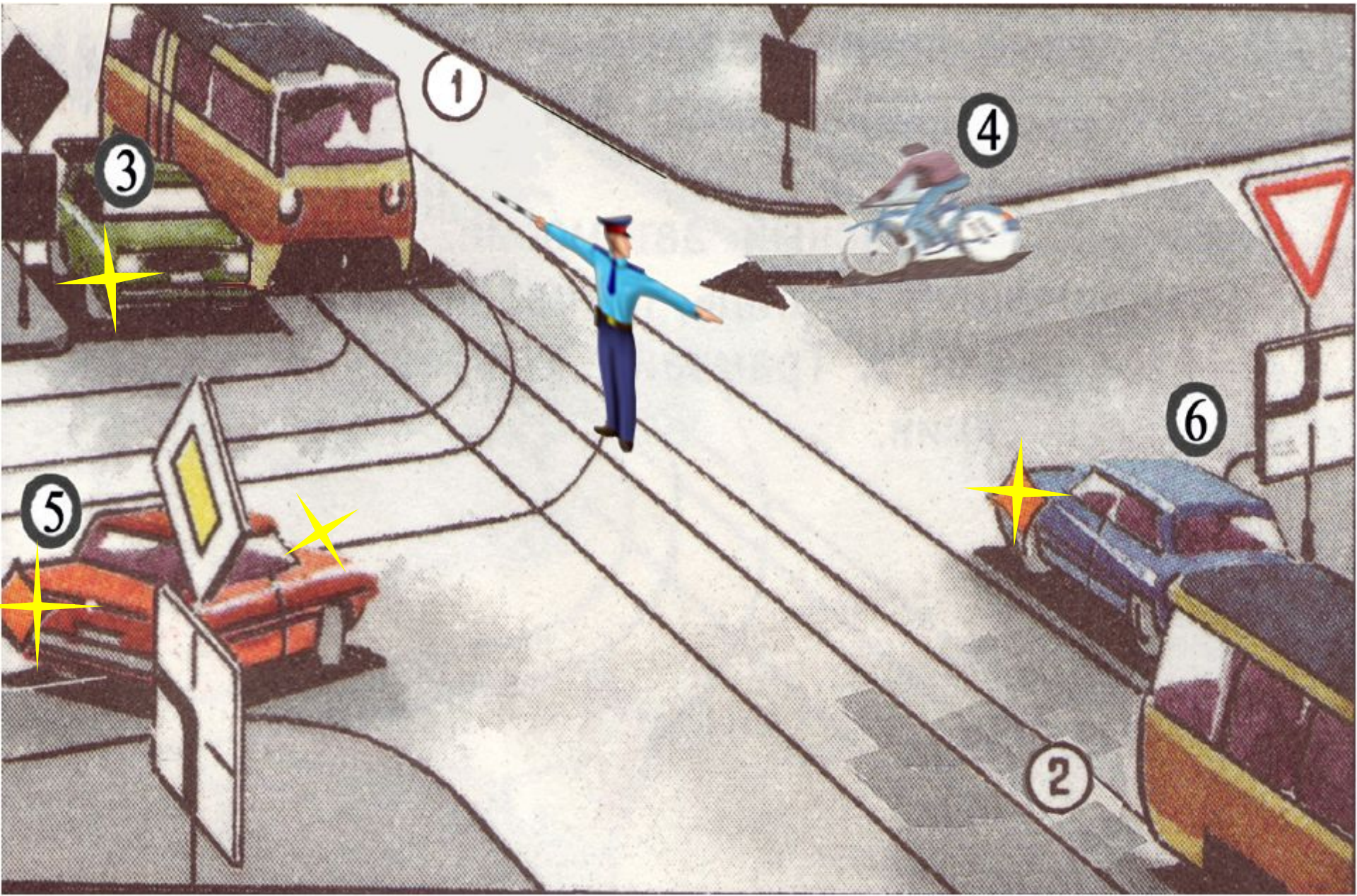

Определите кому движение запрещено?

Вопрос № 9

Определите, кто из велосипедистов соблюдает ПДД.

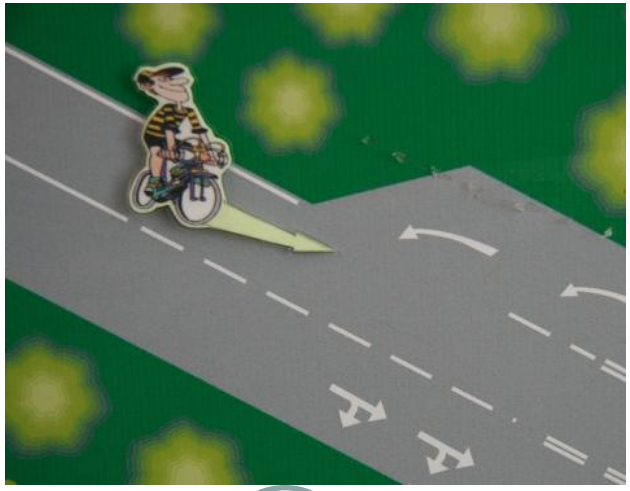

1

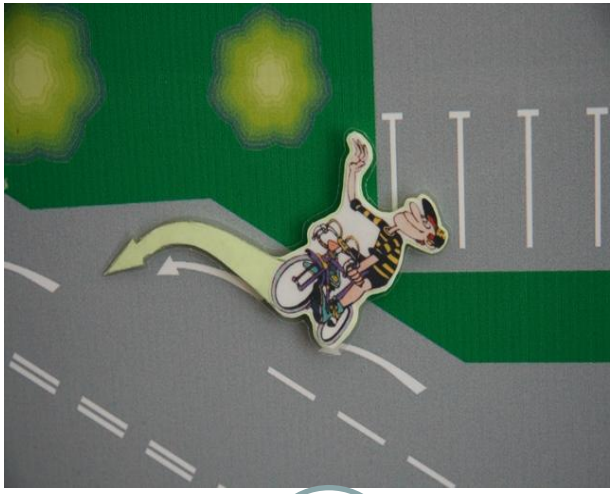

2

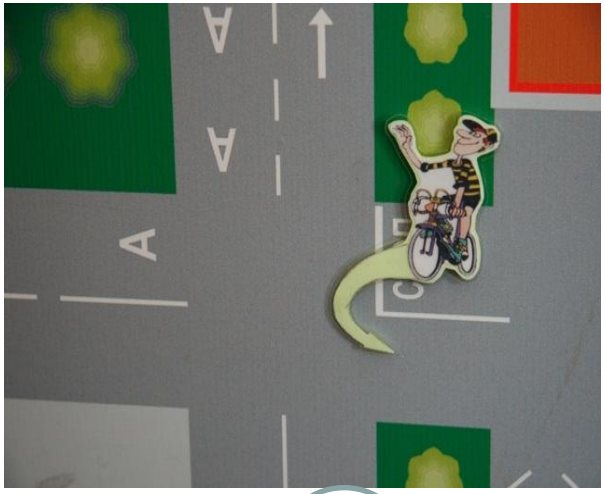

3

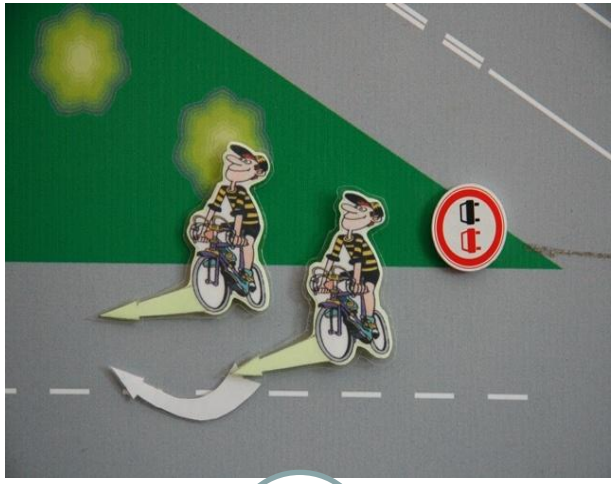

4

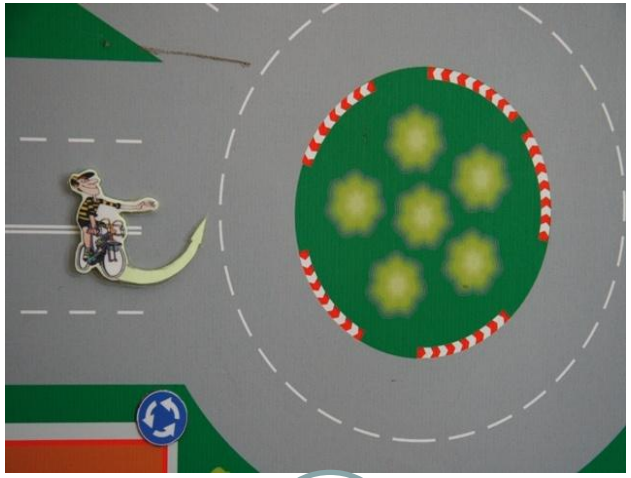

5

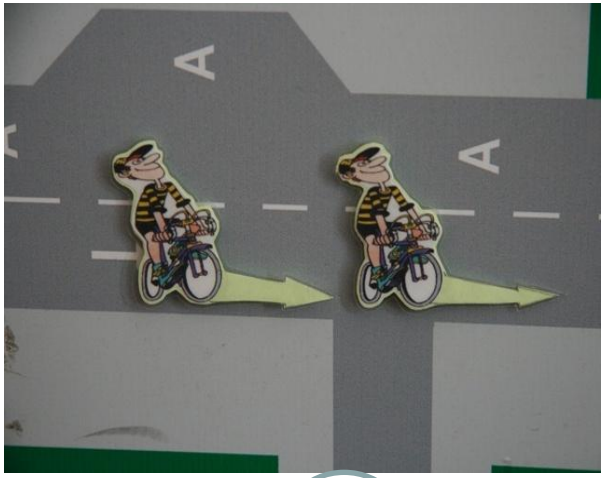

6

Вопрос № 10.

- Определите , кто из велосипедистов находится в слепой зоне для водителя легкового автомобиля?

Вопрос № 10 .

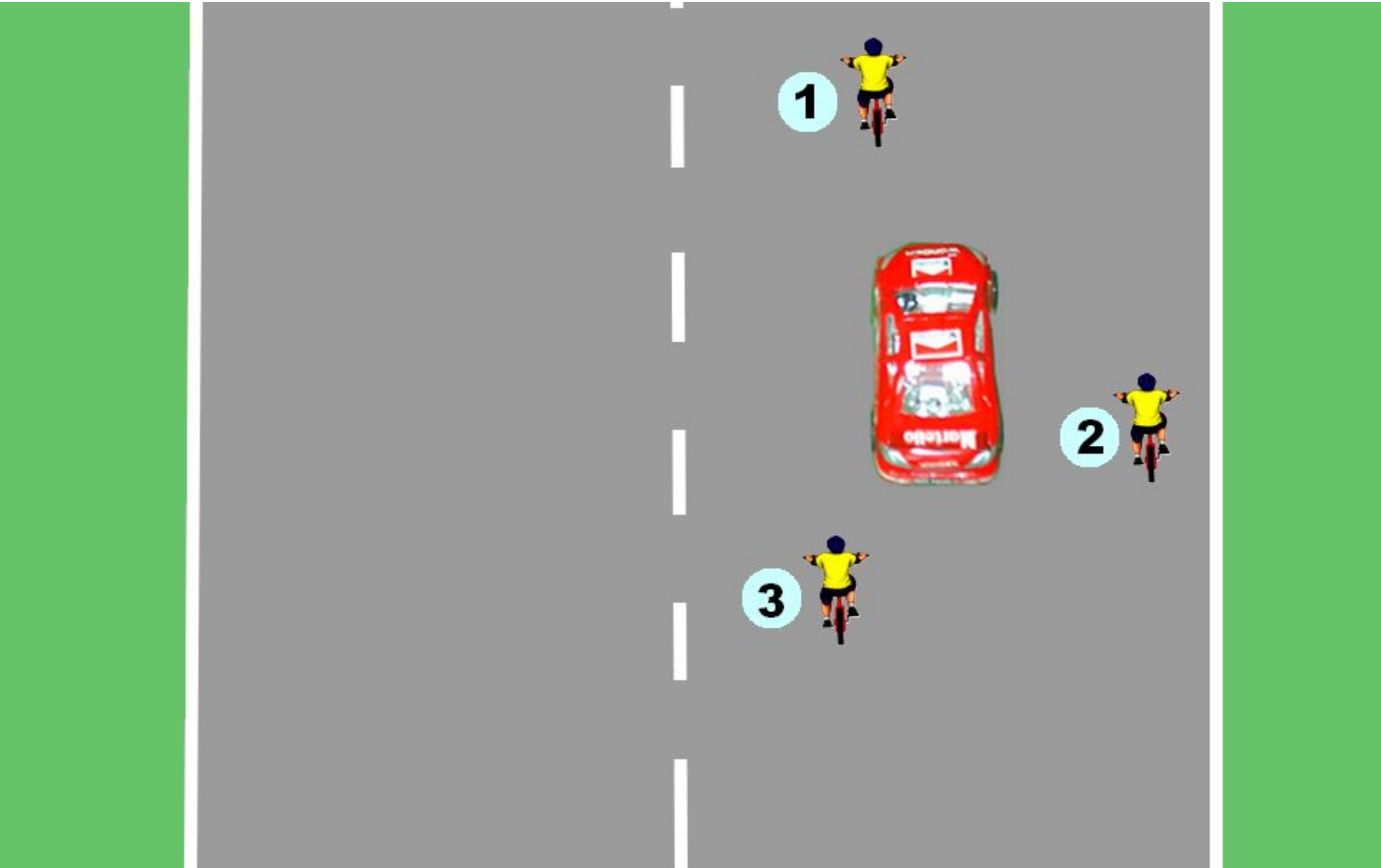

Определите , кто из велосипедистов находится в слепой зоне для водителя легкового автомобиля?

Вопрос № 11

- Можете ли Вы въехать на мост первым?

Вопрос № 11.

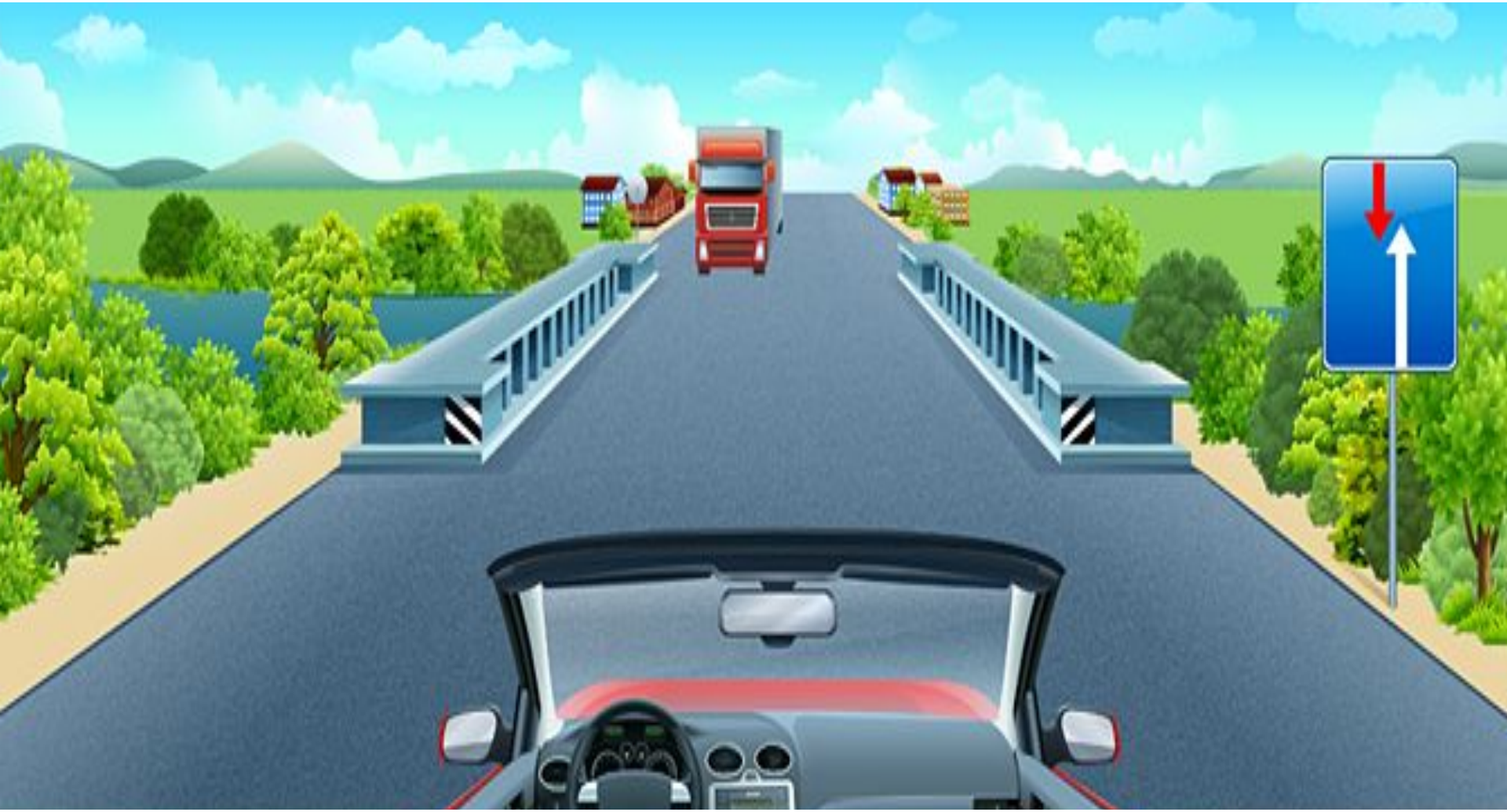

Можете ли Вы въехать на мост первым?

1. Да.
2. Нет.

Вопрос № 12

- С какой максимальной скоростью Вы можете продолжить движение на легковом автомобиле?

Вопрос № 12.

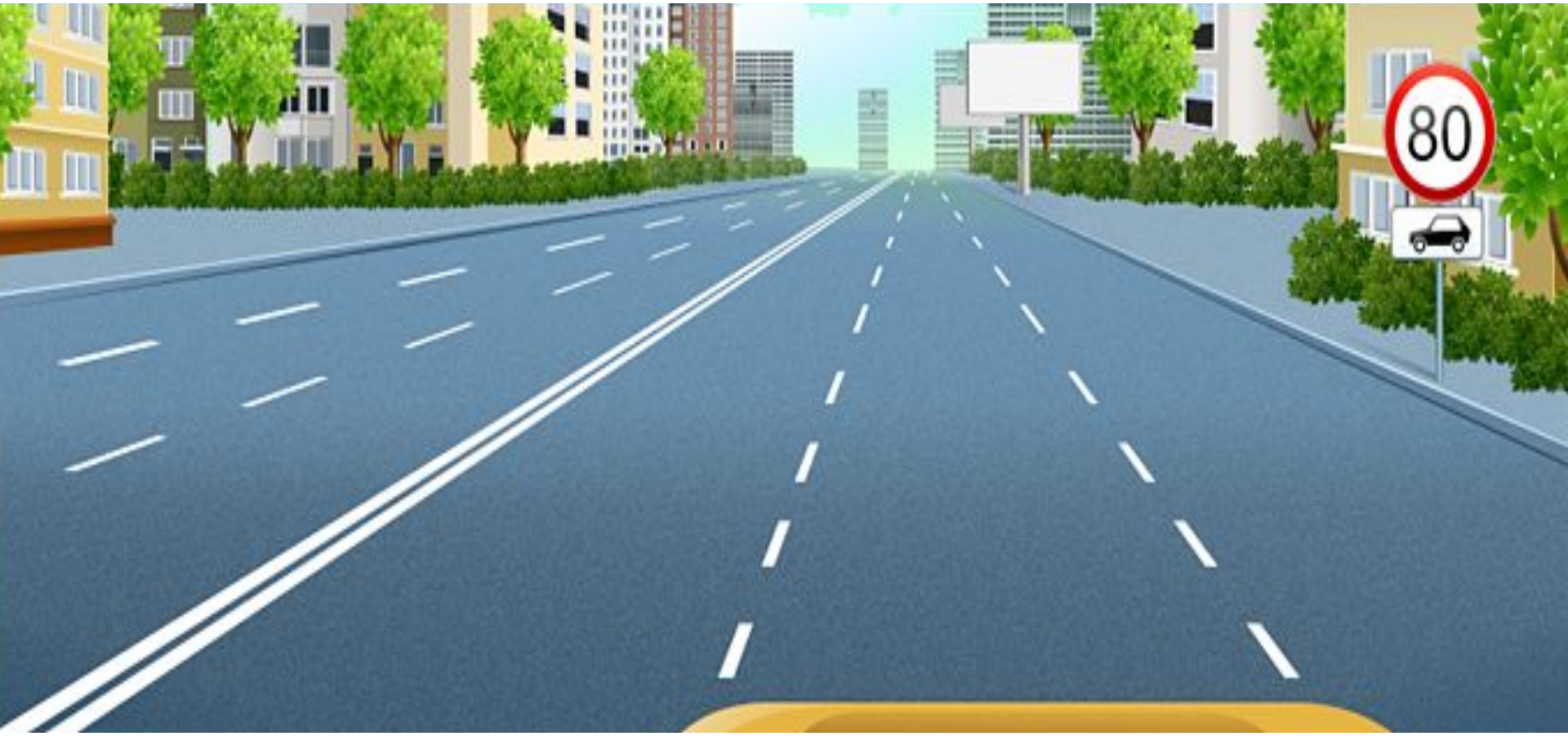

С какой максимальной скоростью Вы можете продолжить движение на легковом автомобиле?

1. 60 км/час.
2. 70 км/час.
3. 80 км/час.

Вопрос № 13

- Что запрещено в зоне этого знака?

Вопрос № 13.

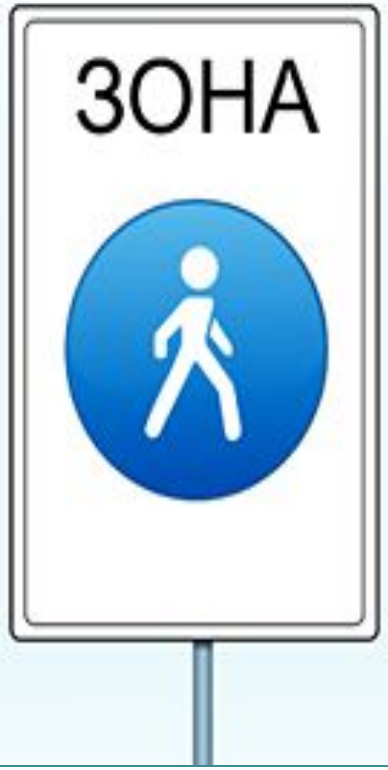

Что запрещено в зоне этого знака?

1. **Движение со скоростью более 20 км/час.**
2. **Движение только механических транспортных средств.**
3. **Движение любых транспортных средств.**

Вопрос № 14

- Разрешён ли Вам обгон, если реверсивные светофоры отключены?

Вопрос № 14.

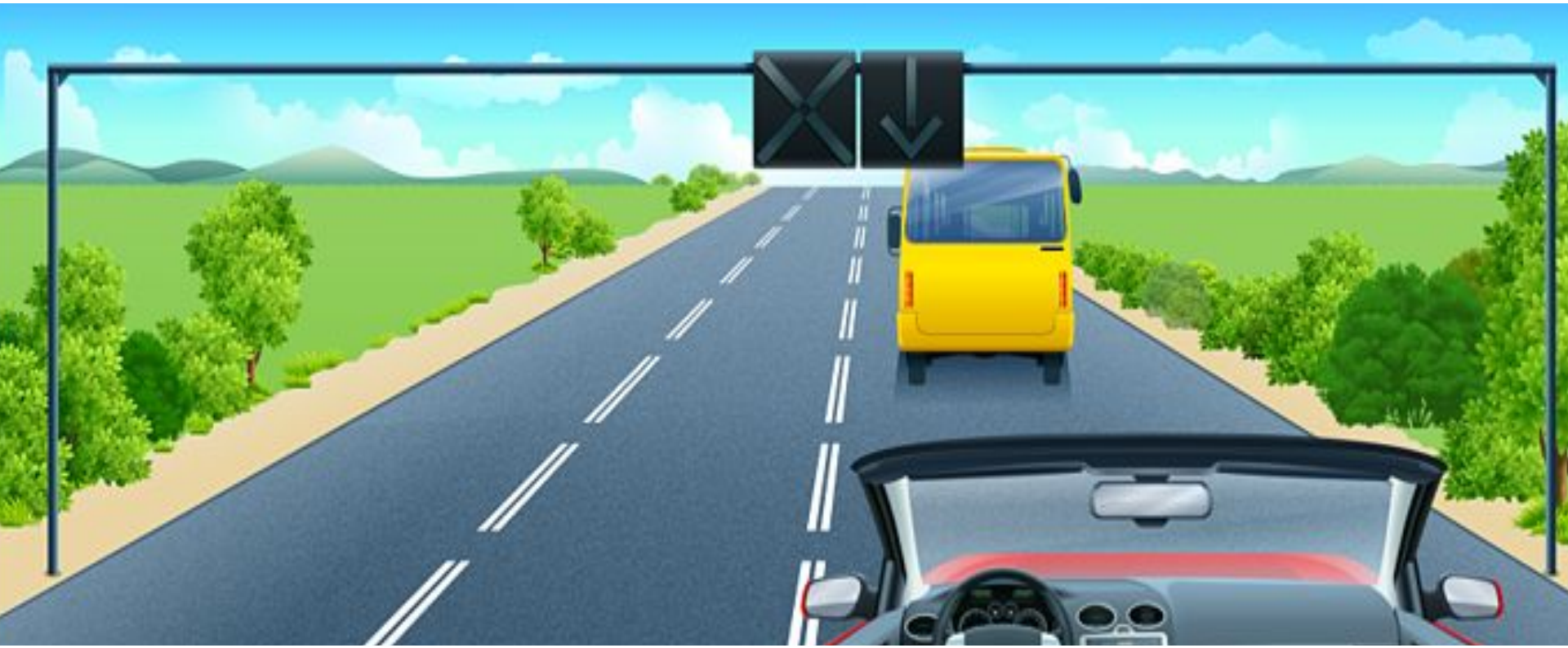

Разрешён ли Вам обгон, если реверсивные светофоры отключены?

1. **Разрешен.**
2. **Разрешен, если скорость автобуса менее 30 км/час.**
3. **Не разрешен.**

Конец задания

Ответы

1. 3, 2, 1
2. 1
3. 1
4. 3, 2, 1, 4
5. 4
6. 5
7. 4
8. 4 / 5 / 6
9. 2 / 3 / 6
10. 2
11. 1
12. 3
13. 3
14. 3