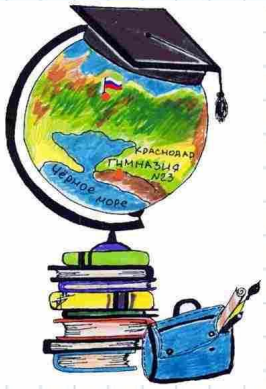

Угол
Прямой угол

Считаем устно

У. с. 108 № 7

7. Назови результаты.

7 · 9	56 : 8	3 + 9	13 − 9
12 : 6	7 · 7	10 − 6	12 − 8
6 · 6	28 : 4	10 + 8	17 − 9
7 · 8	63 : 9	11 − 7	12 − 4

Разделите все фигуры на две группы
Что общего между фигурами каждой группы?

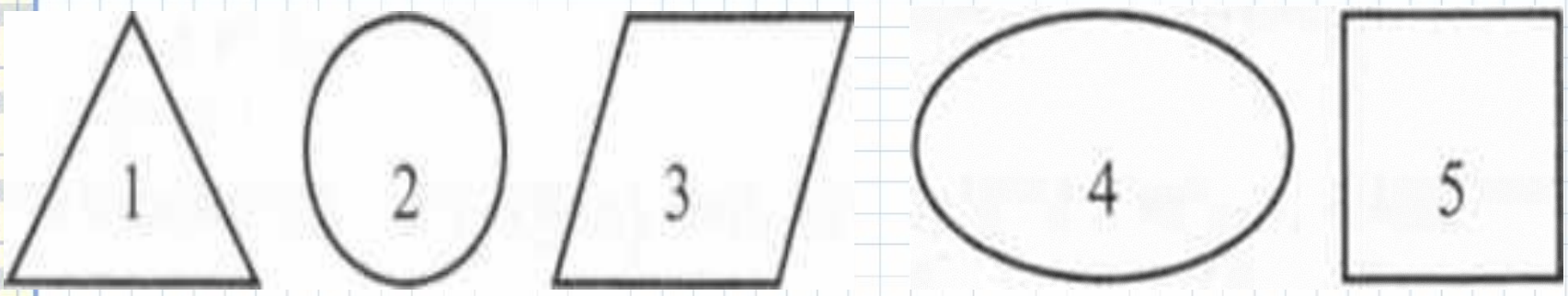

I группа - есть углы

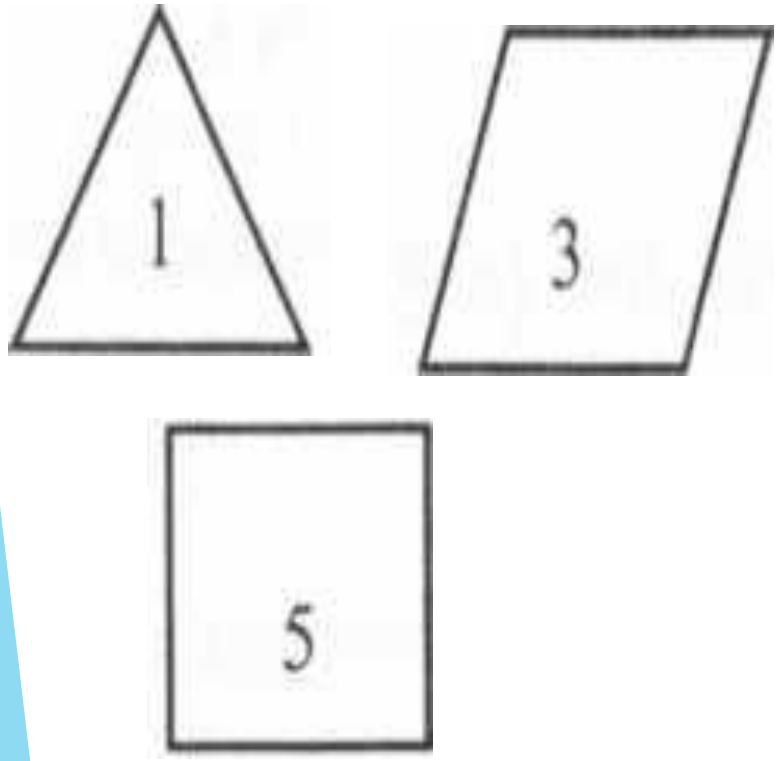

II группа - нет углов

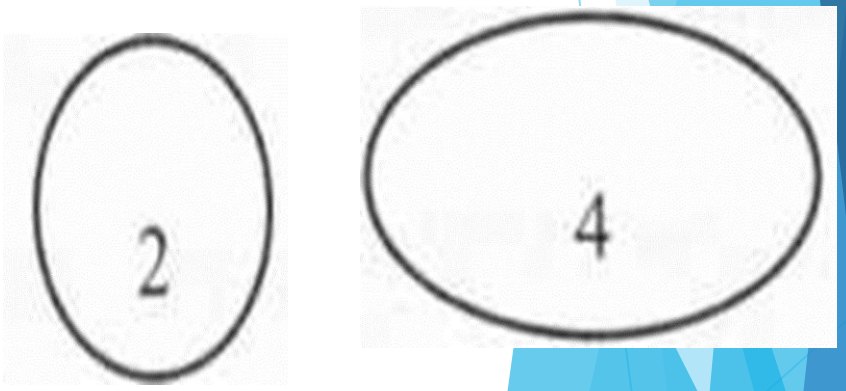

Угол – это геометрическая фигура, образованная двумя разными лучами с общим началом.

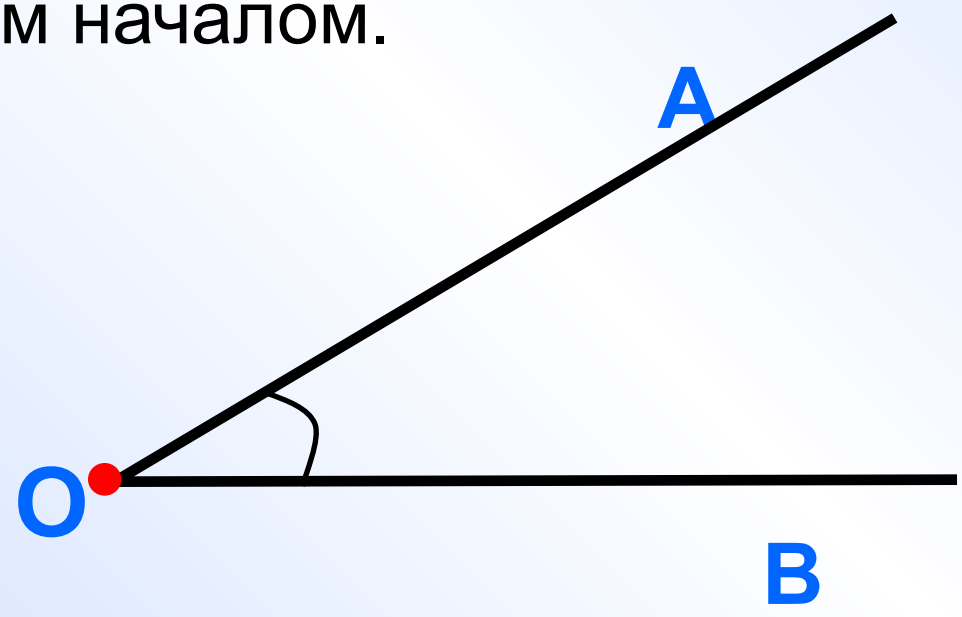

Обозначение углов

Точка **O** – вершина угла.
Лучи **AO** и **OB** – стороны угла.

Модель прямого угла

1).

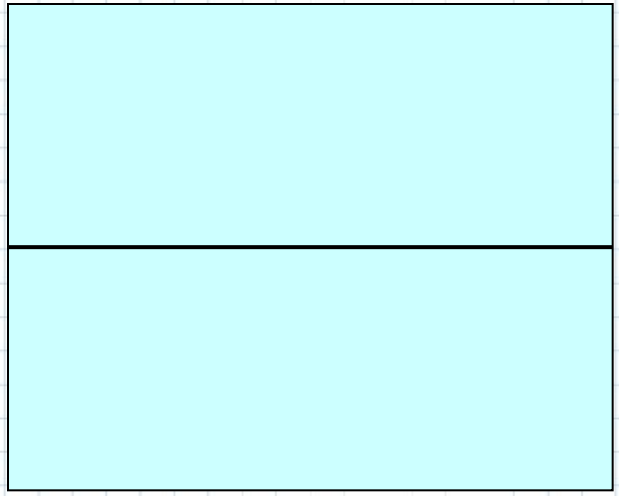

2).

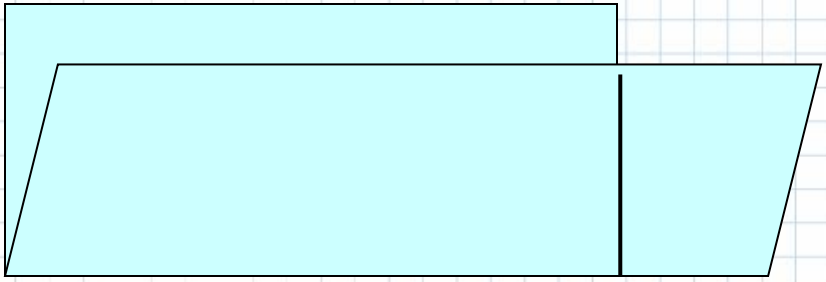

3).

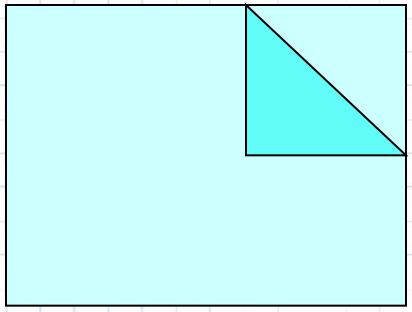

4).

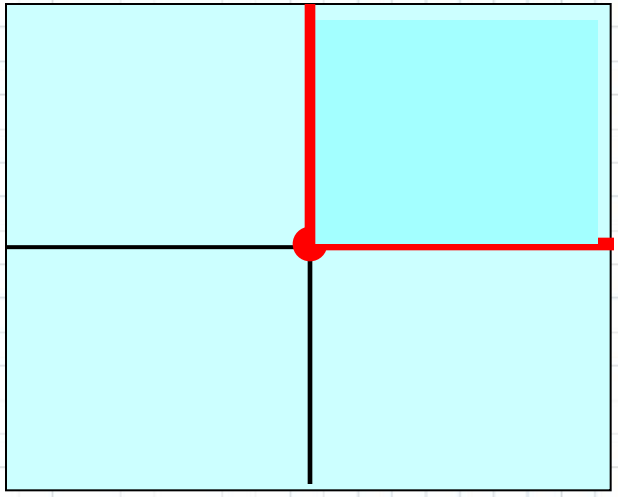

Какой угол прямой?

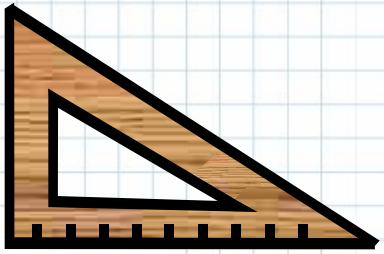

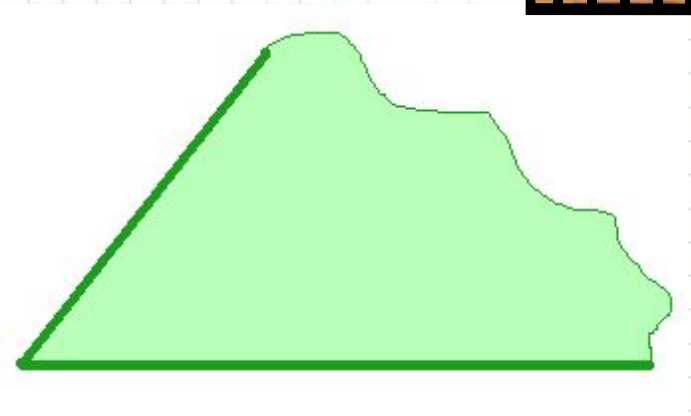

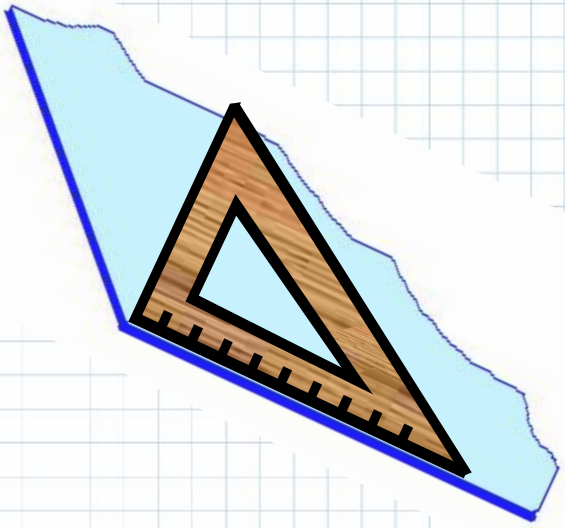

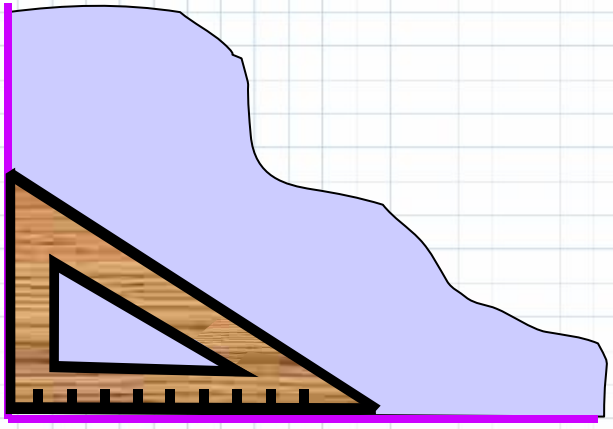

Острый угол – это угол, который меньше прямого.

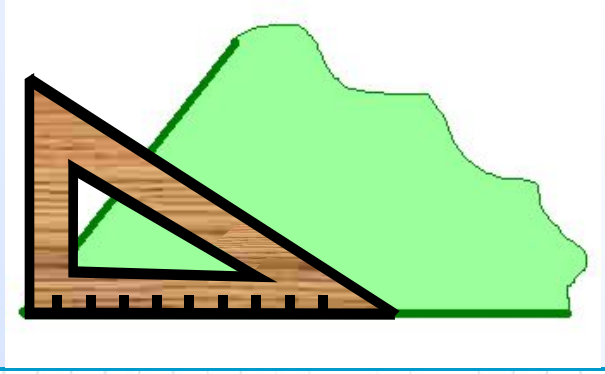

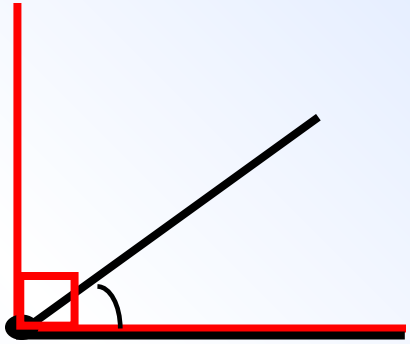

Тупой угол – это угол, который больше прямого.

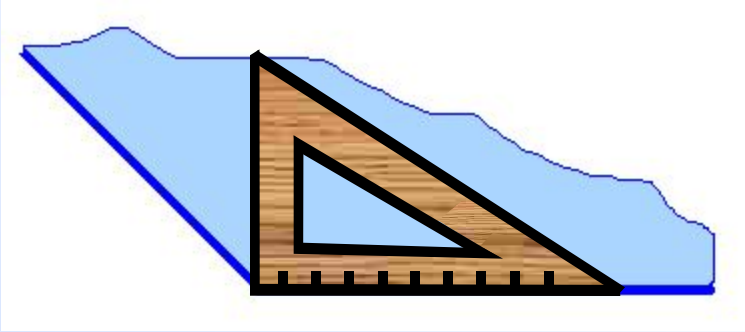

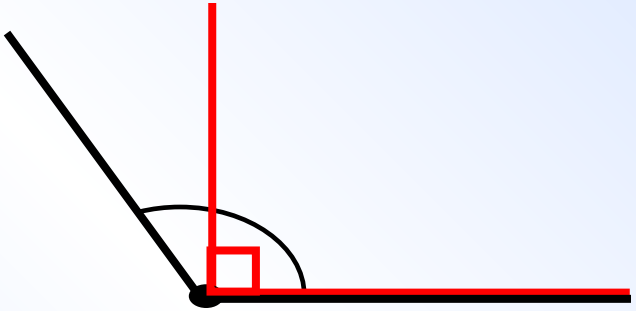

Проверь себя!

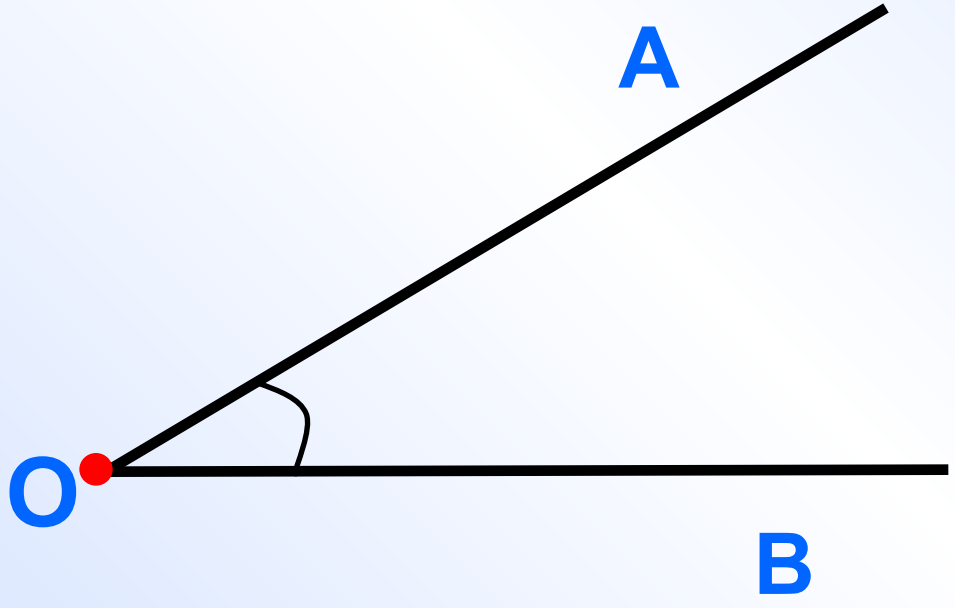

Угол – *это геометрическая фигура, образованная двумя разными лучами с общим началом.*

Проверь себя!

Стороны угла – это лучи.

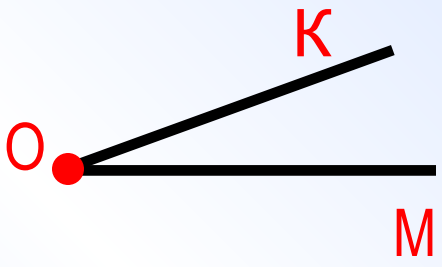

На рисунке изображён угол КОМ

Острый угол меньше прямого,
а тупой угол больше прямого.

Какого вида эти углы?

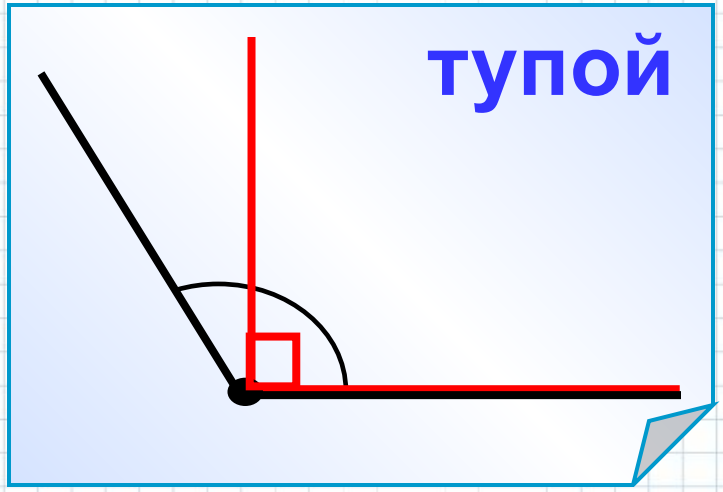

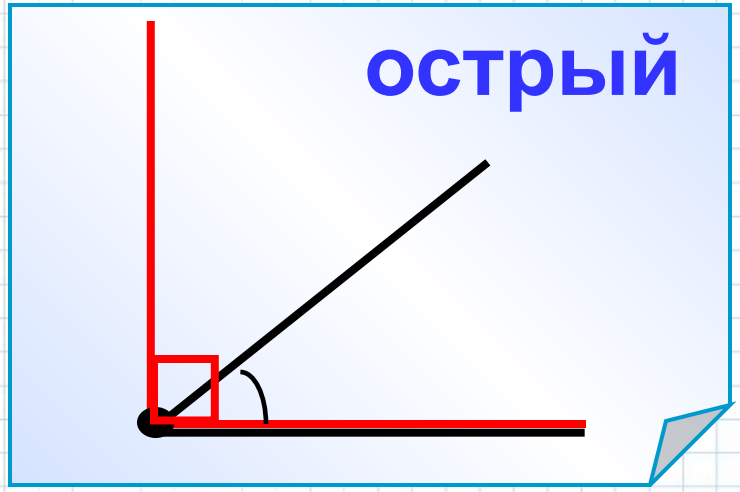

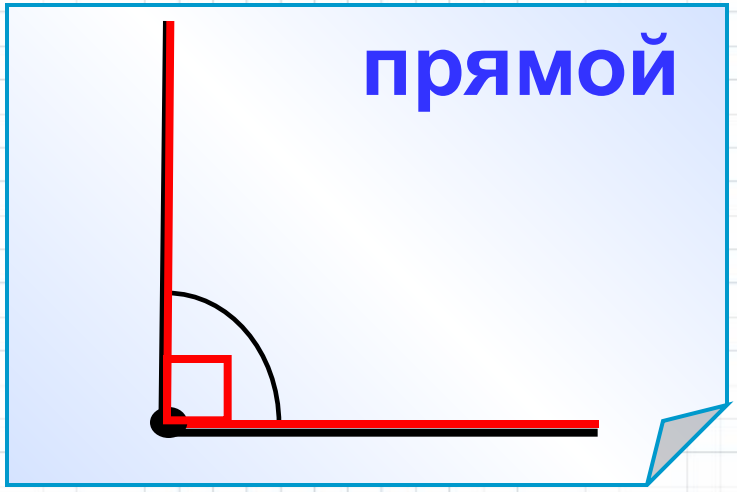

Работа в тетради стр. 53

1.

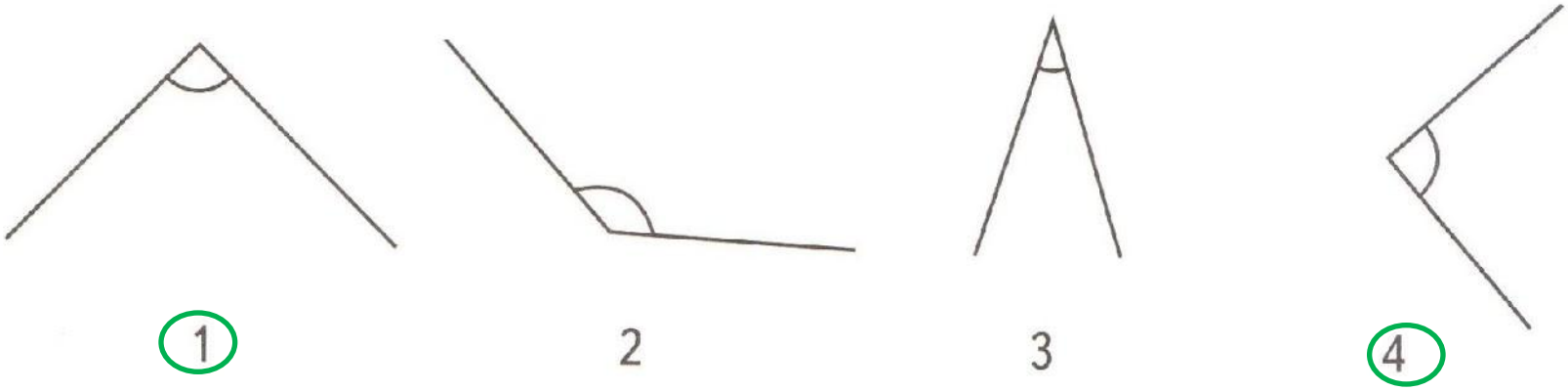

Обведи номера углов, которые являются прямыми.

2.

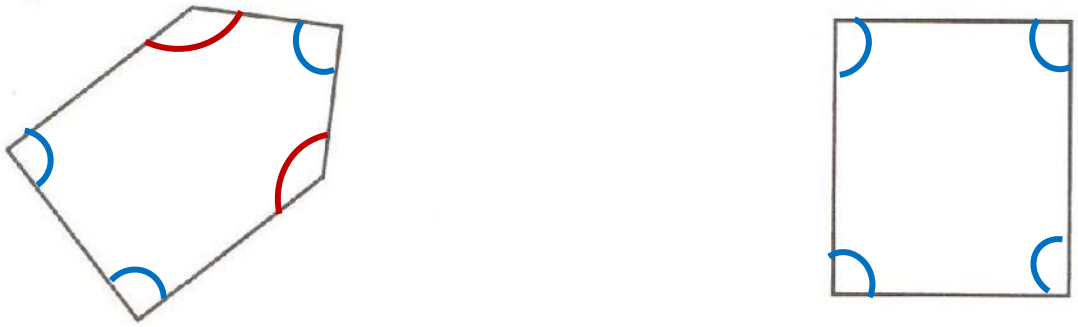

Отметь синей дугой прямые углы многоугольников, а красной дугой — углы, которые не являются прямыми.

Работа в тетради стр. 54 № 3

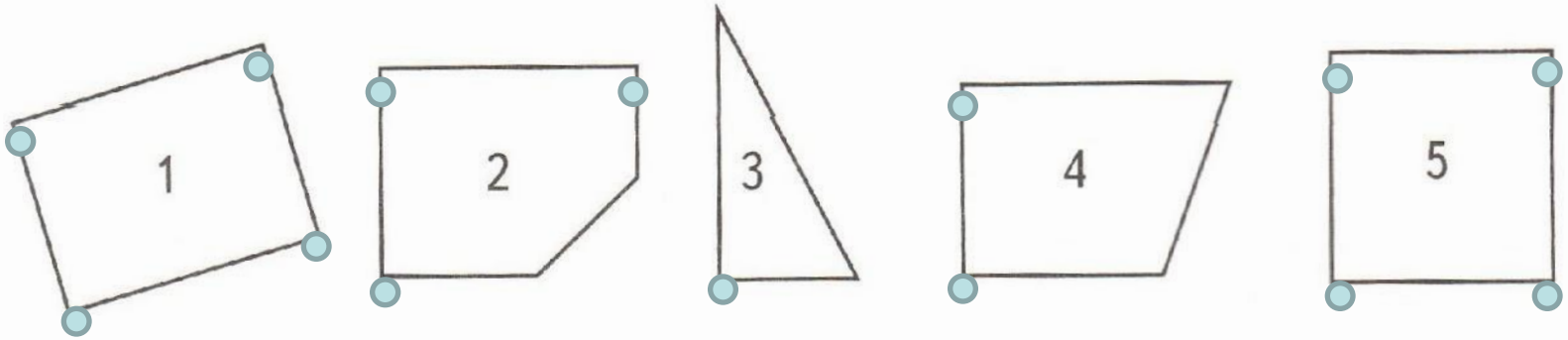

Найди прямые углы многоугольников и отметь точками вершины этих углов.

Выпиши номера многоугольников, имеющих:

один прямой угол *3*

два прямых угла *4*

три прямых угла *2*

четыре прямых угла *1, 5*

Работа в тетради стр. 54 № 4

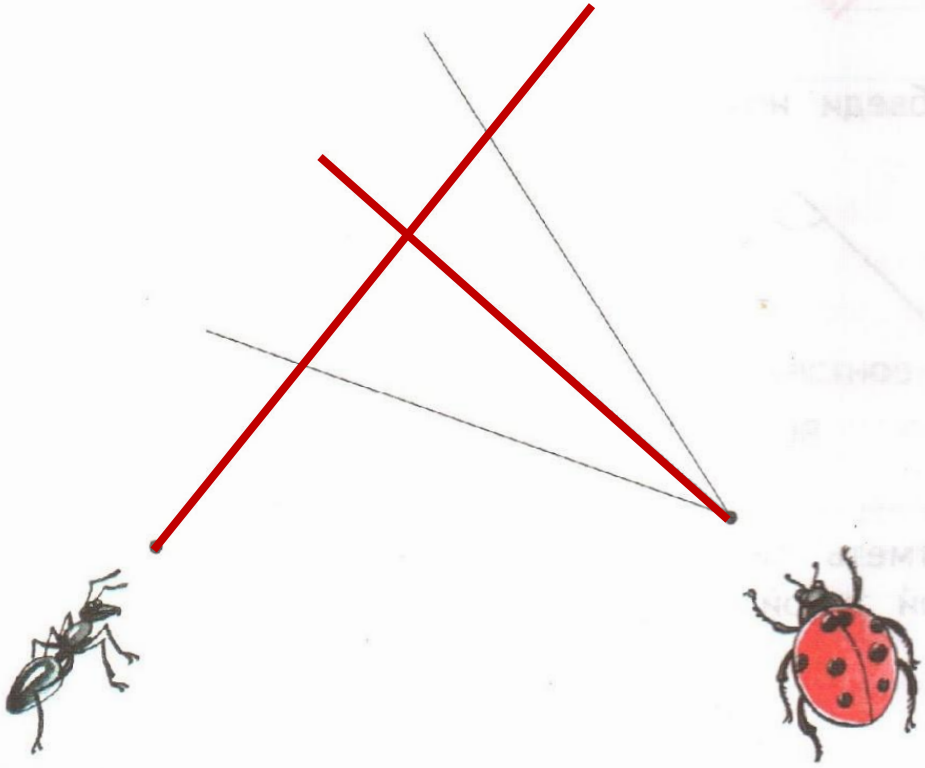

По какому из трёх направлений должна ползти божья коровка, чтобы её дорожка и дорожка муравья пересеклись под прямым углом? Выдели направление цветным карандашом.