Плоскость. Прямая.

Математика 5 класс

Выполнила: Козлова Наталия Вячеславовна

Учитель математики

МОУ СОШ №23

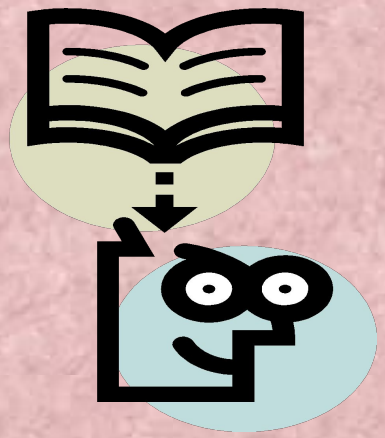

Описание проекта

- Урок предназначен для изучения темы « Плоскость. Прямая.» в курсе математики 5 класса. На изучение данной темы отводится 1 час после введения понятия отрезка.

Преподавание ведется по учебнику

Виленкина Н .Я.

План урока.

1)Устный счет.

2)Изучение нового материала.

3)Закрепление.

4)Итог урока.

5)Домашнее задание.

Цели урока:

1)Сформировать понятия плоскости.

2)Учить находить и называть прямую на чертеже.

3)Строить прямую по двум точкам.

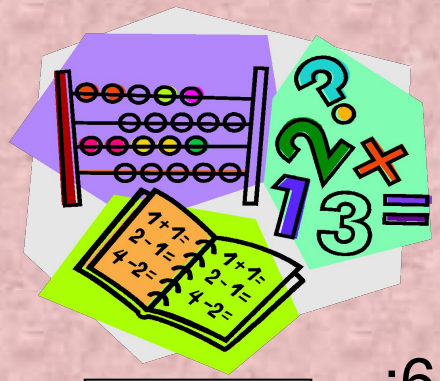

Устный счет

54 —:6→ ? —+12→ ? —*3→ ? —:7→ 9

18 —*3→ ◯ —:9→ ◯ —+38→ ◯ —:4→ □

35 —:7→ ◯ —*12→ ◯ —:4→ ◯ —-6→ □

Плоскость

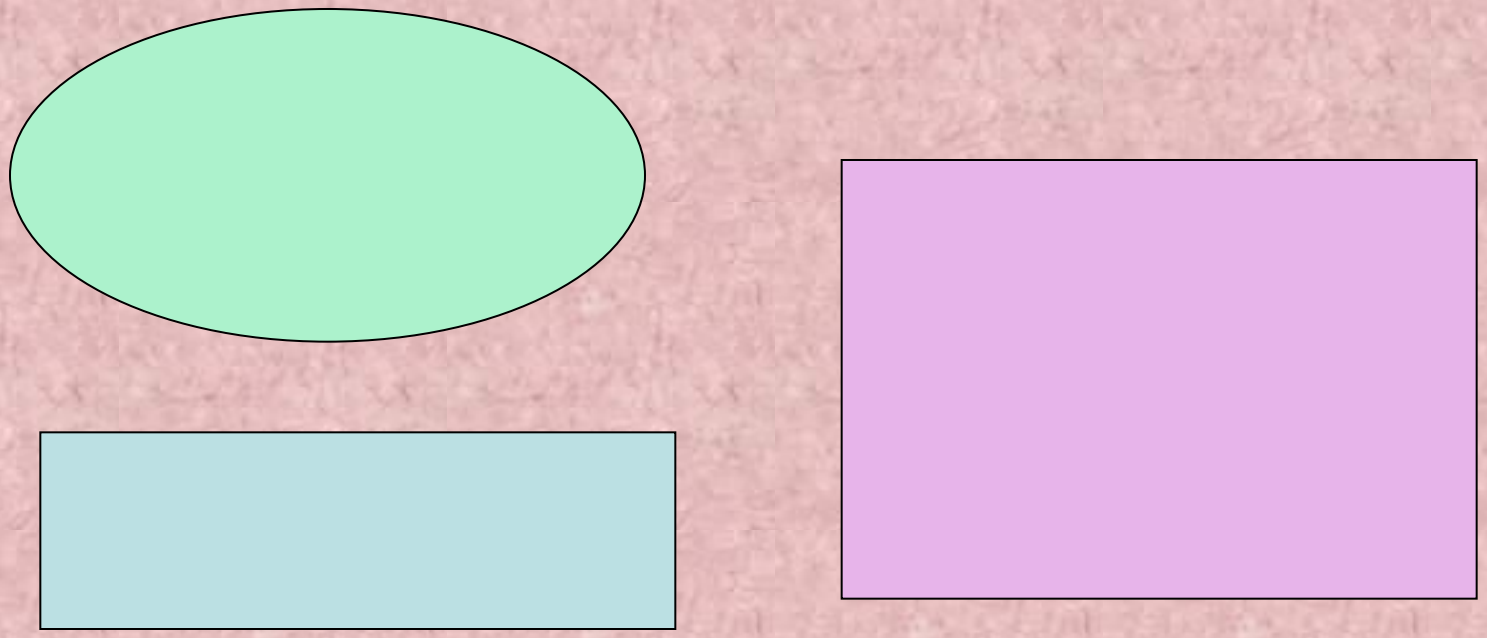

У плоскости нет края.

Какие предметы дают представление о плоскости?

Примеры плоскостей и линий

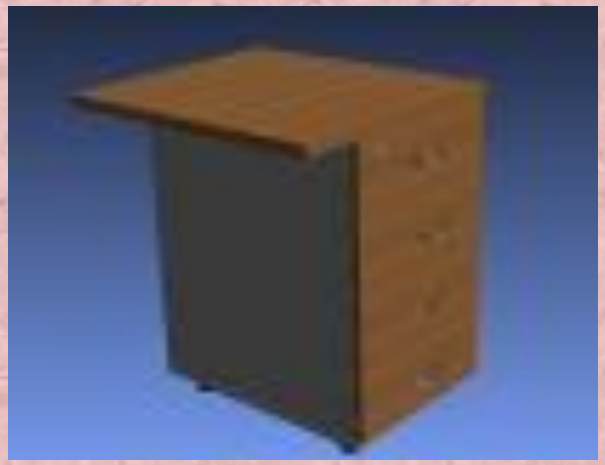

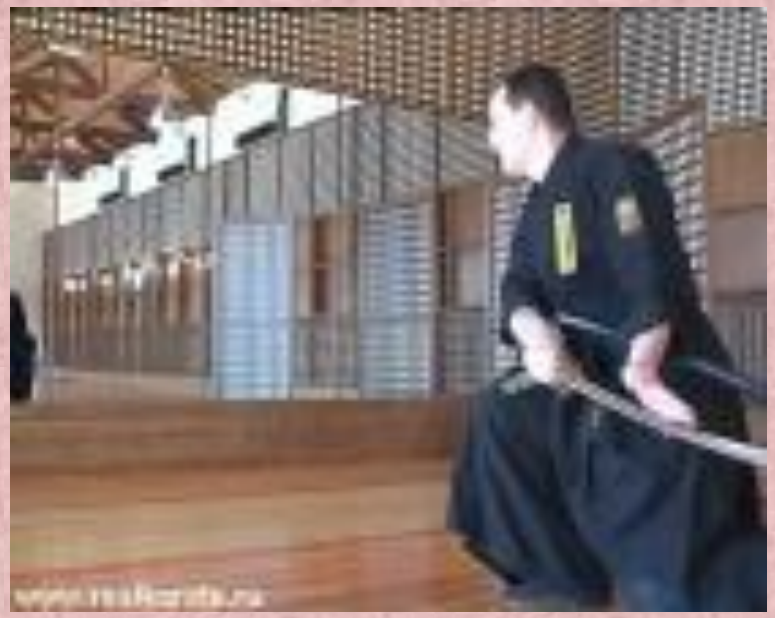

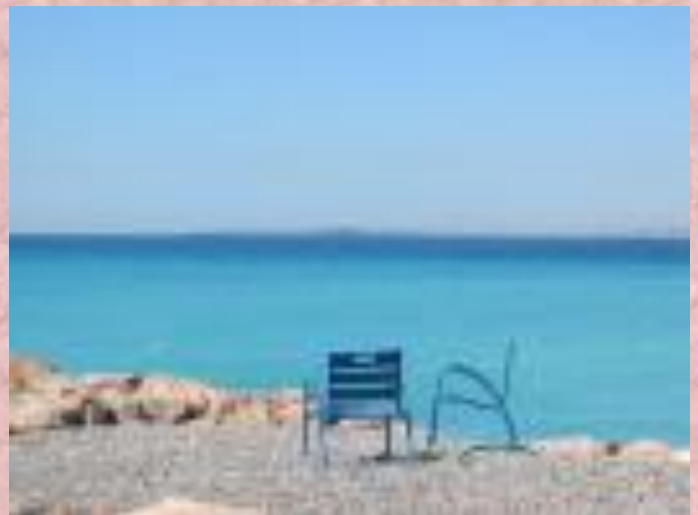

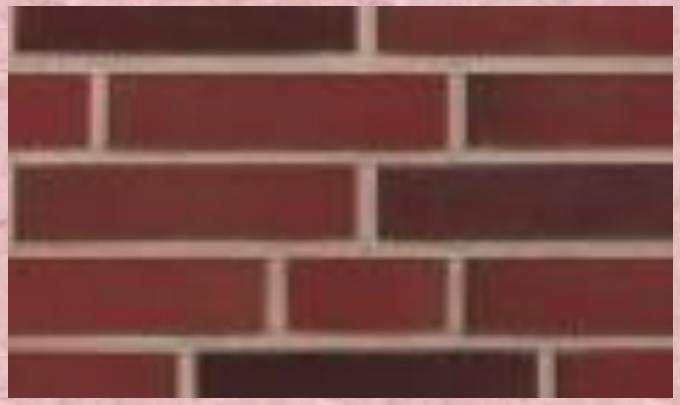

Прямая

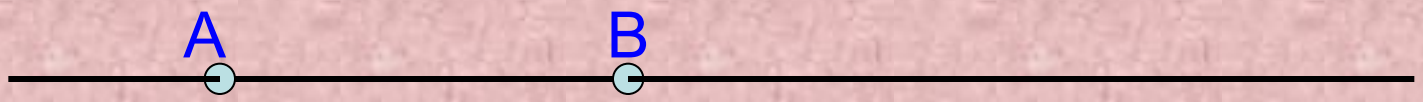

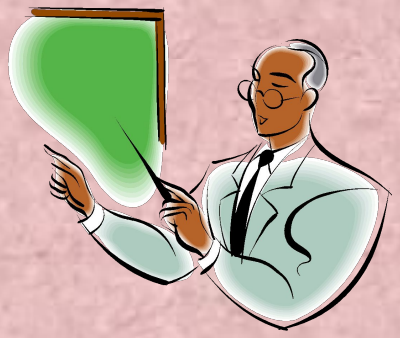

Через любые две точки проходит
единственная прямая.

Прямая не имеет концов.

Прямая неограниченно продолжается в обе стороны.

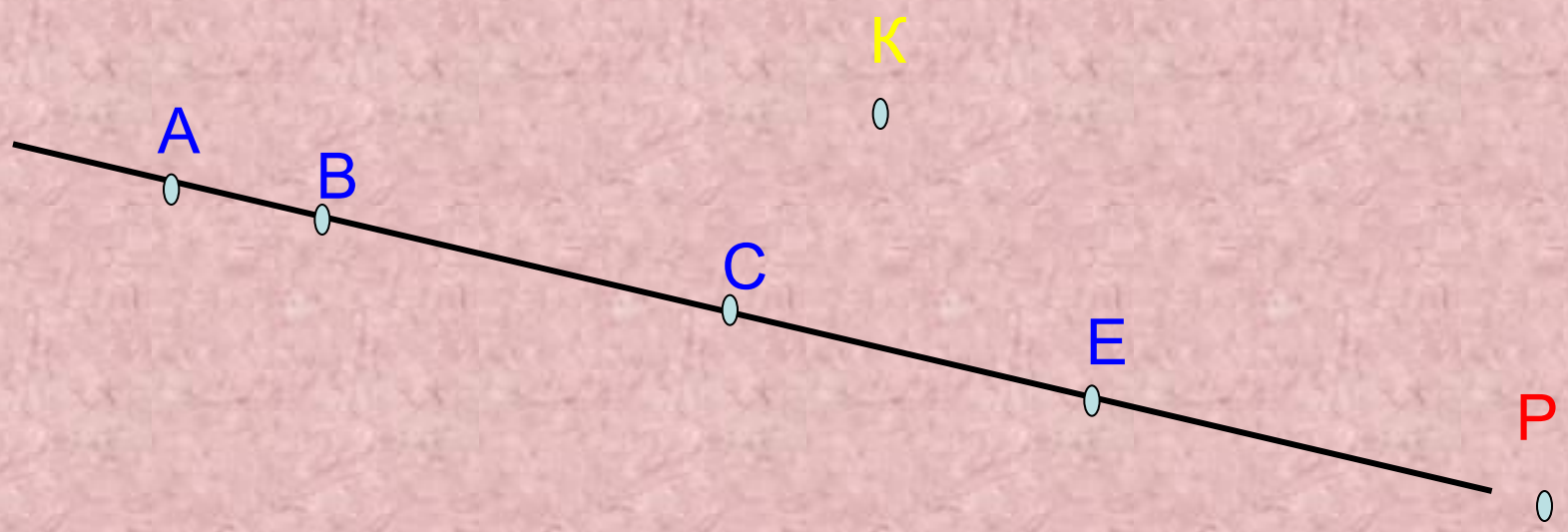

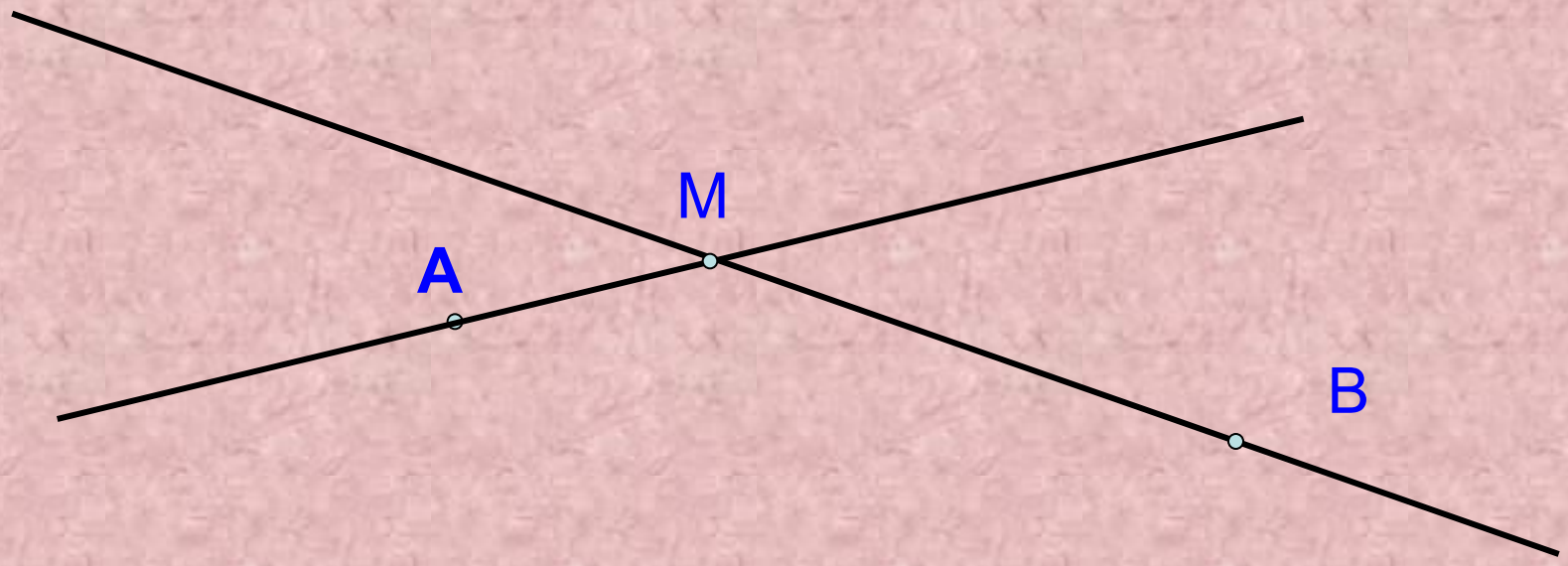

Какие фигуры изображены

на рисунке?

Что вы скажете о точках А,В,С,Е?

Лежит ли точка К на прямой?

Как проверить, лежит ли точка Р на данной прямой?

Какая точка является общей для обеих прямых?

Как можно назвать такие прямые?

Пересекающиеся прямые.

Задание.

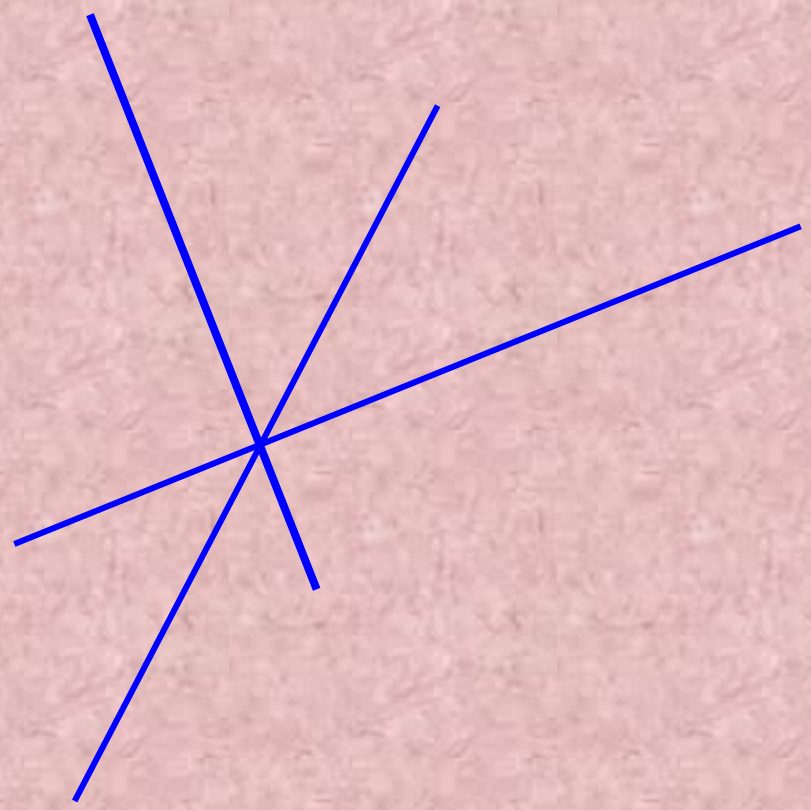

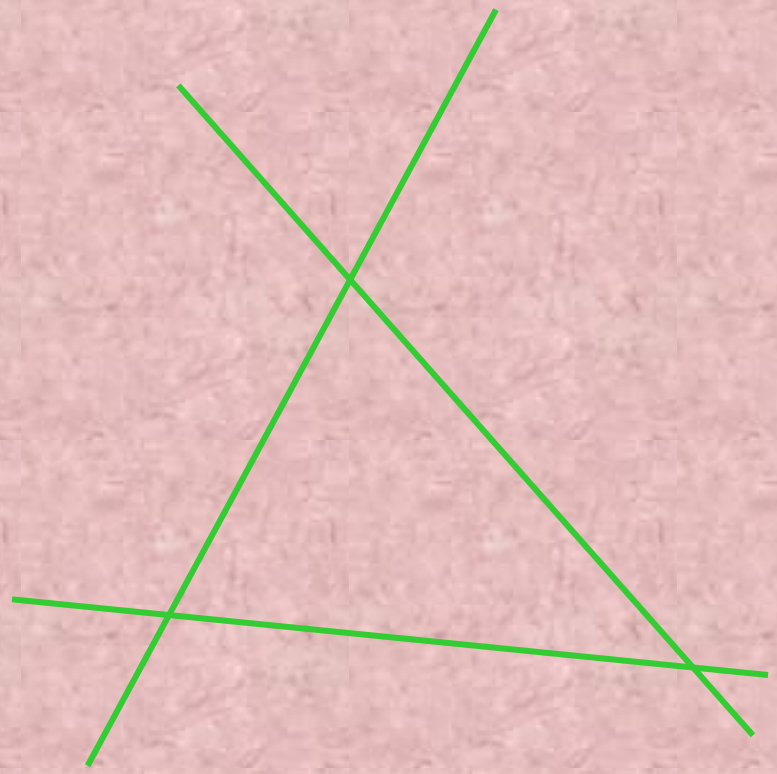

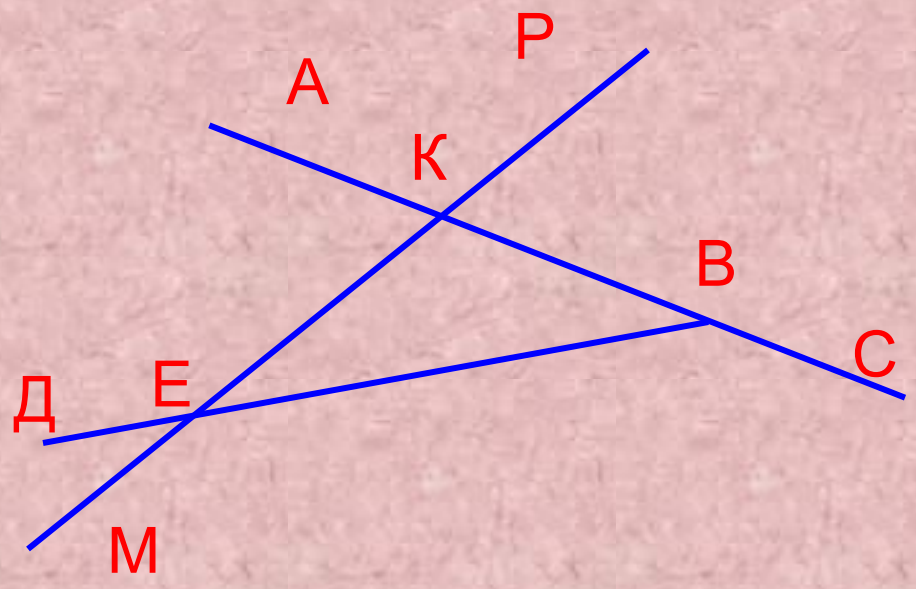

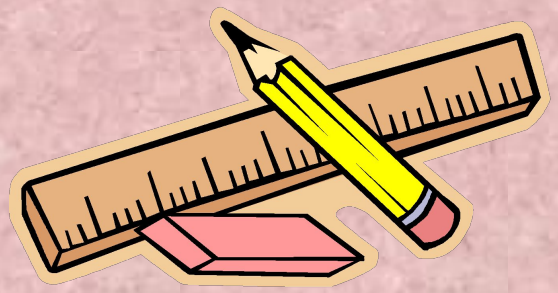

Начертите три пересекающиеся прямые.

Сколько способов пересечения этих прямых может быть?

Найдите и запишите два отрезка, две прямые.

Назовите точки пересечения прямых АВ и МР, ДВ и РМ, ВЕ и АС.

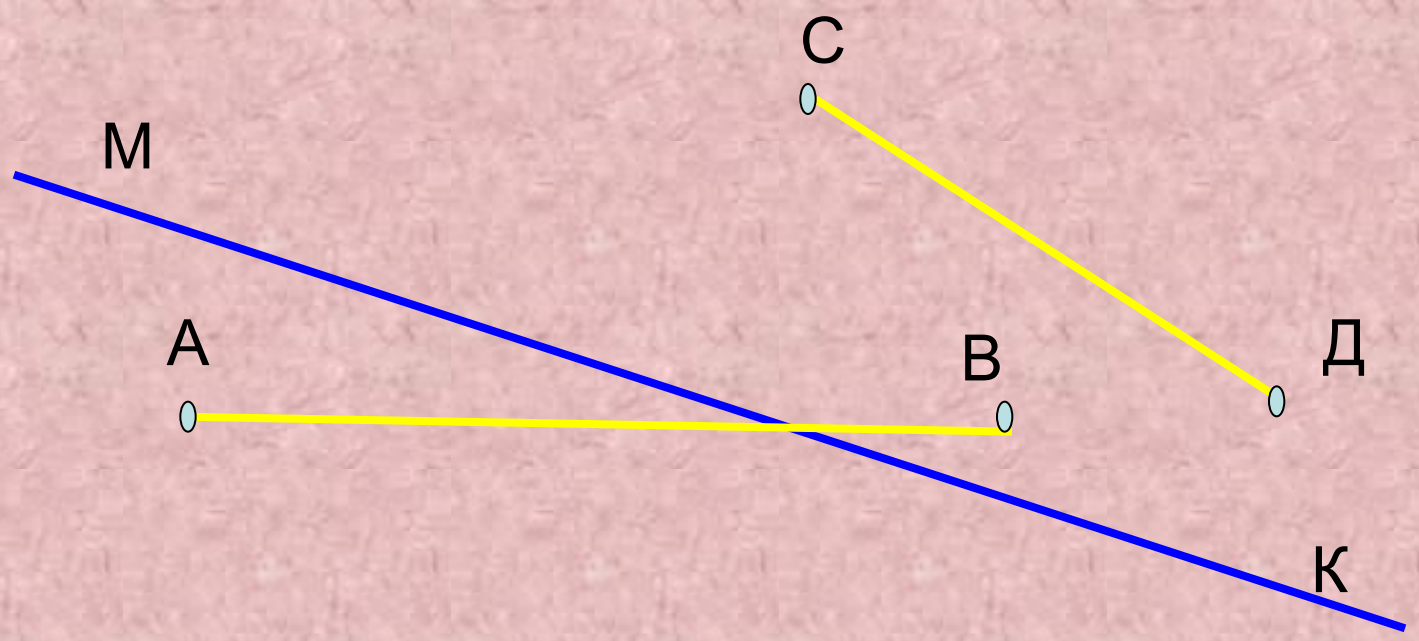

Начертите прямую МК и отрезки АВ и СД так, чтобы прямая МК пересекала отрезок АВ, но не пересекала отрезок СД.

Домашнее задание.

Начертите две пересекающиеся прямые. На сколько частей эти прямые делят плоскость?

Начертите прямую и отметьте точки А,В и С, лежащие на прямой , а точки К, М, и Р , не лежащие на прямой.

Начертите прямую ,отрезок МР , лежащий на данной прямой . Отметьте точки А и В , лежащие на прямой , но не лежащие на отрезке.

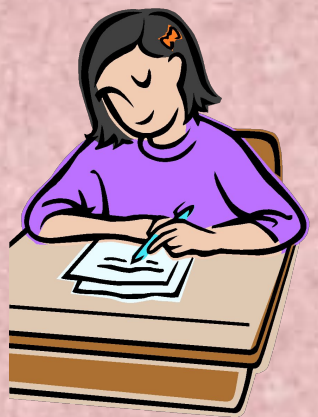

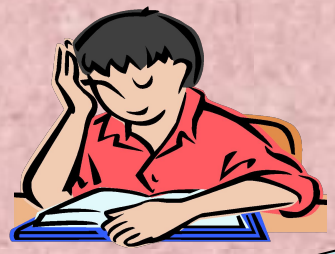

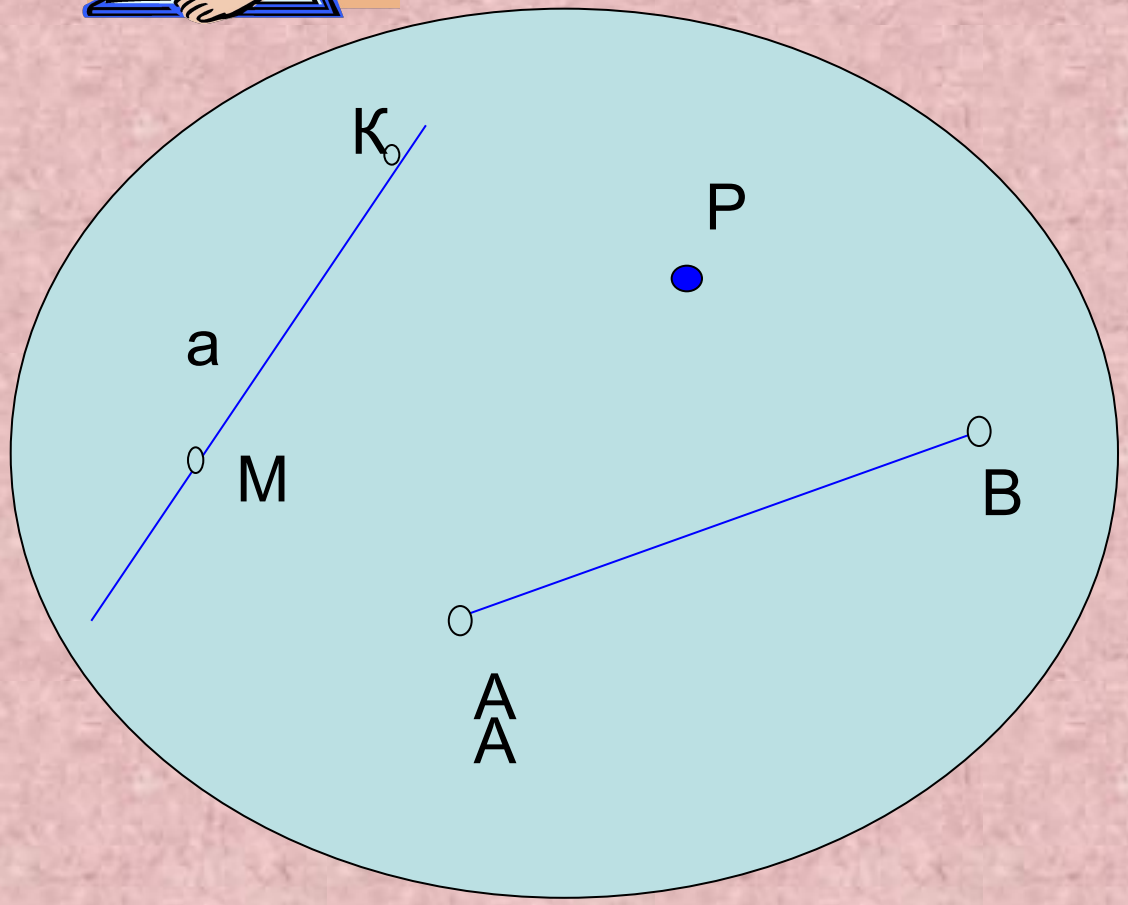

1)Какие фигуры изображены на рисунке?

2)Что общего между отрезком и прямой?

3)Чем отличается отрезок от прямой?

4)Какие точки принадлежат прямой и какие не принадлежат?