Практическая работа по математике

«Задачи для детей дошкольного возраста»

Выполнила: Ботанкина Ю.В.

Задача №1

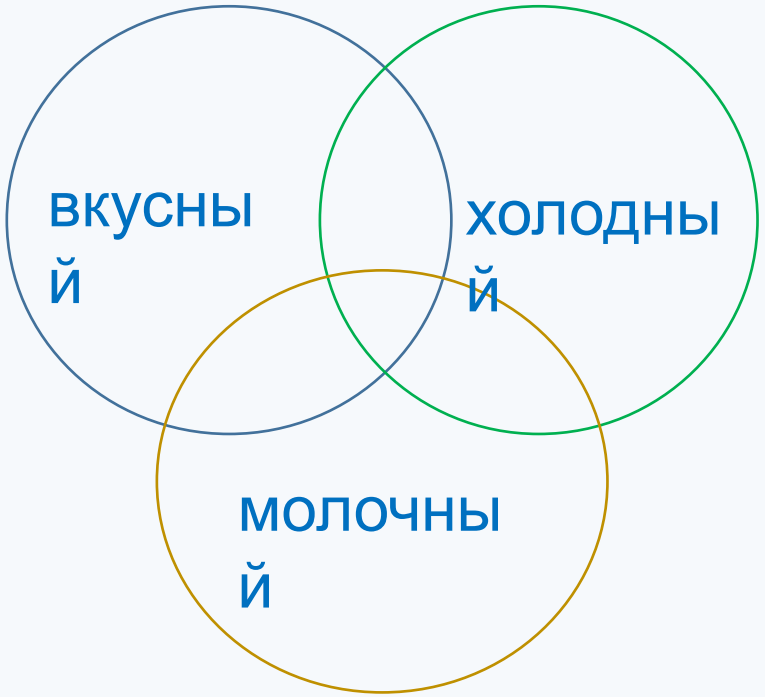

Только один из предметов подходит
 под описание во всех кругах.
Какой?

1. 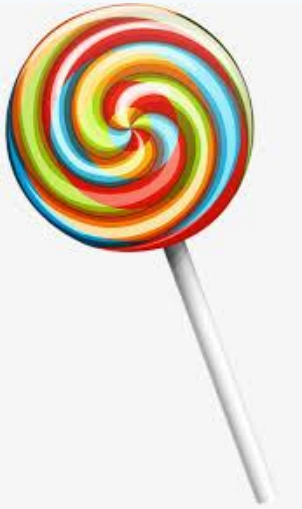

2. 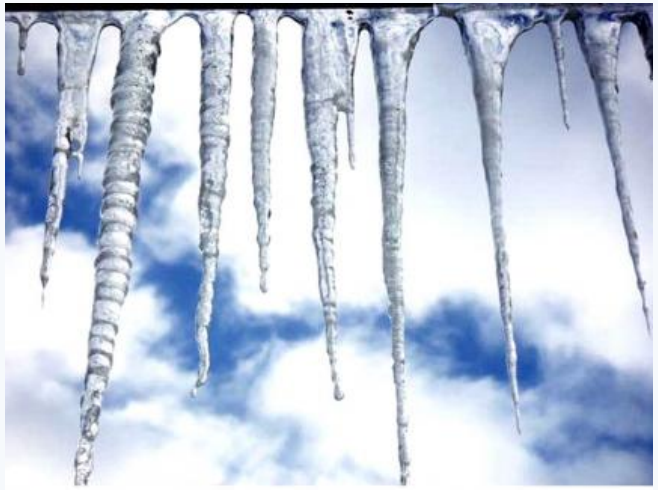

3. 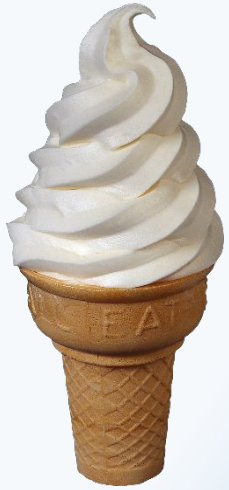

Задача №2

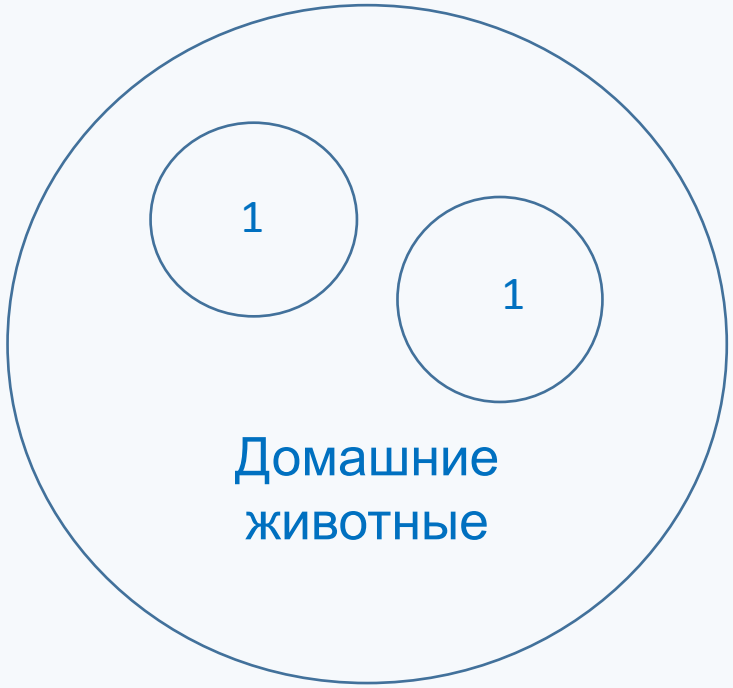

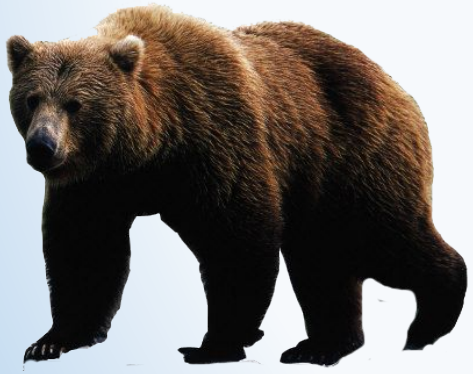

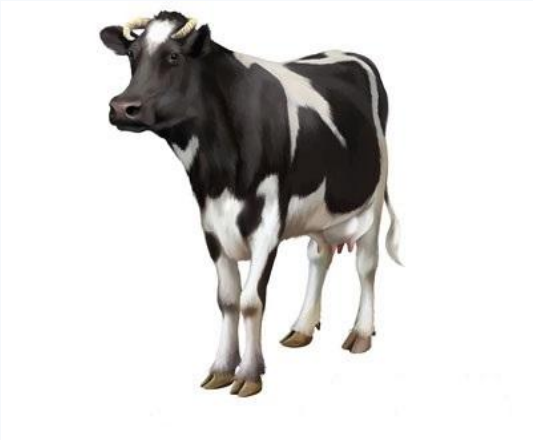

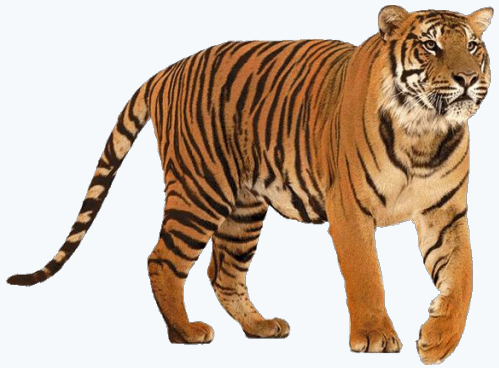

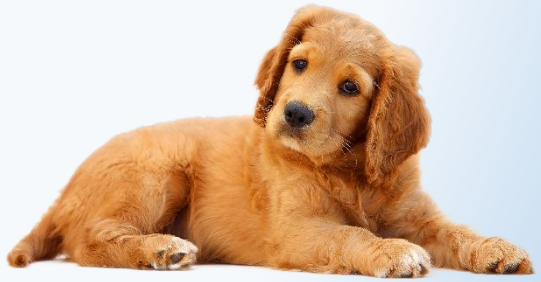

Какие животные на картинках
подходят к схеме? Укажи.

Задача №3

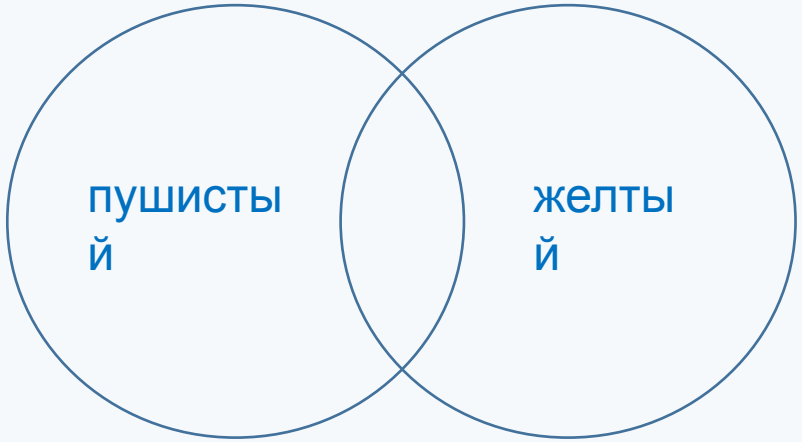

В двух кругах есть описание только
одного предмета. Какого?

1. 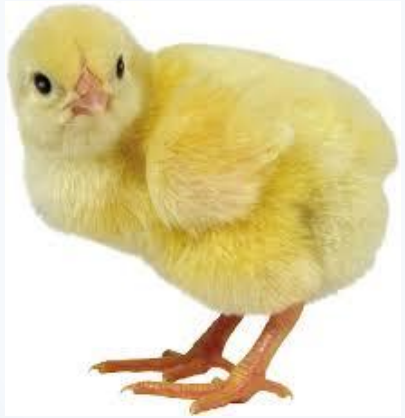

2. 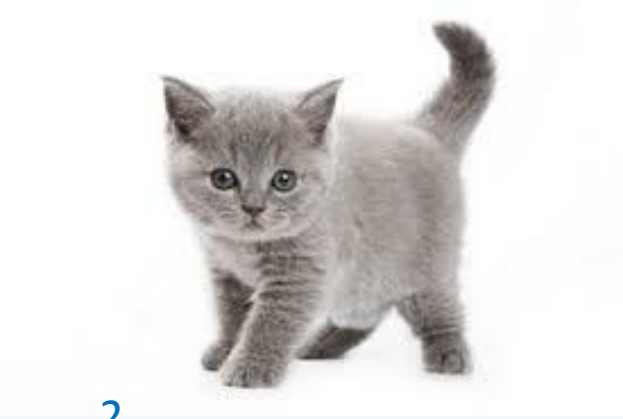

3. 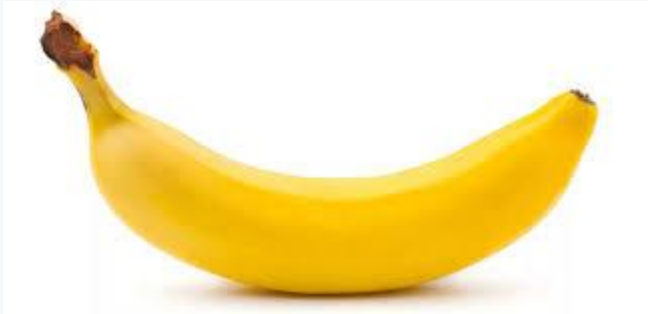

Задача №4

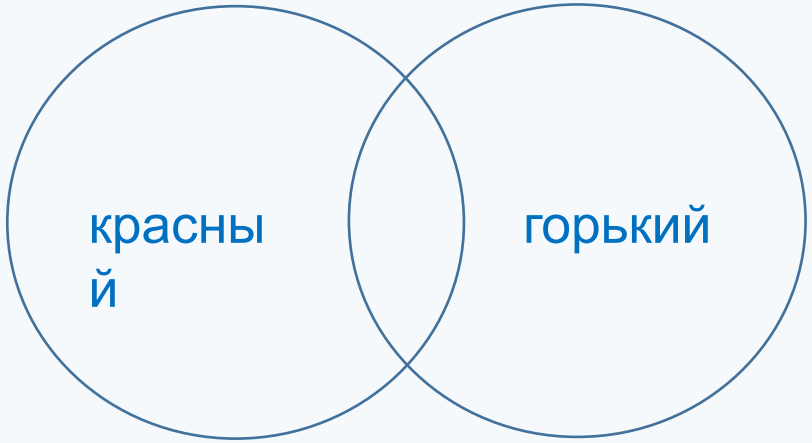

В двух кругах есть описание только одного предмета. Какого?

1. 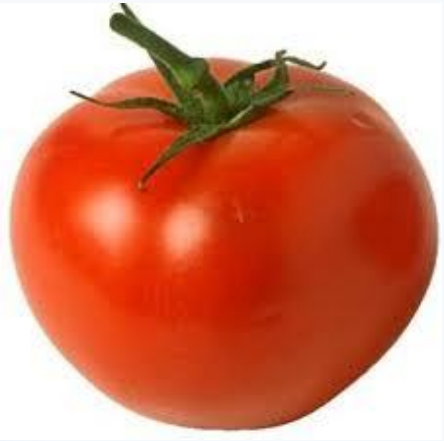

2. 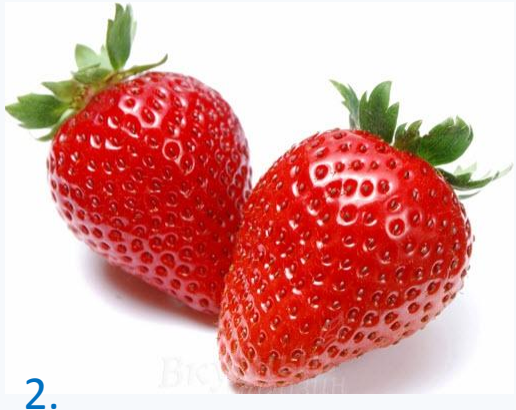

3. 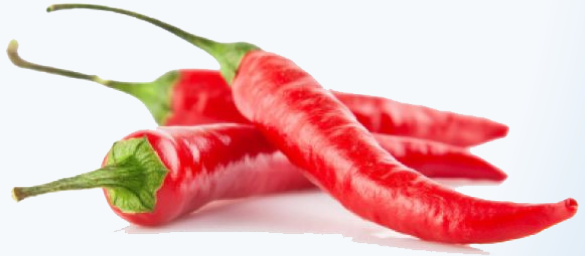

Задача №5

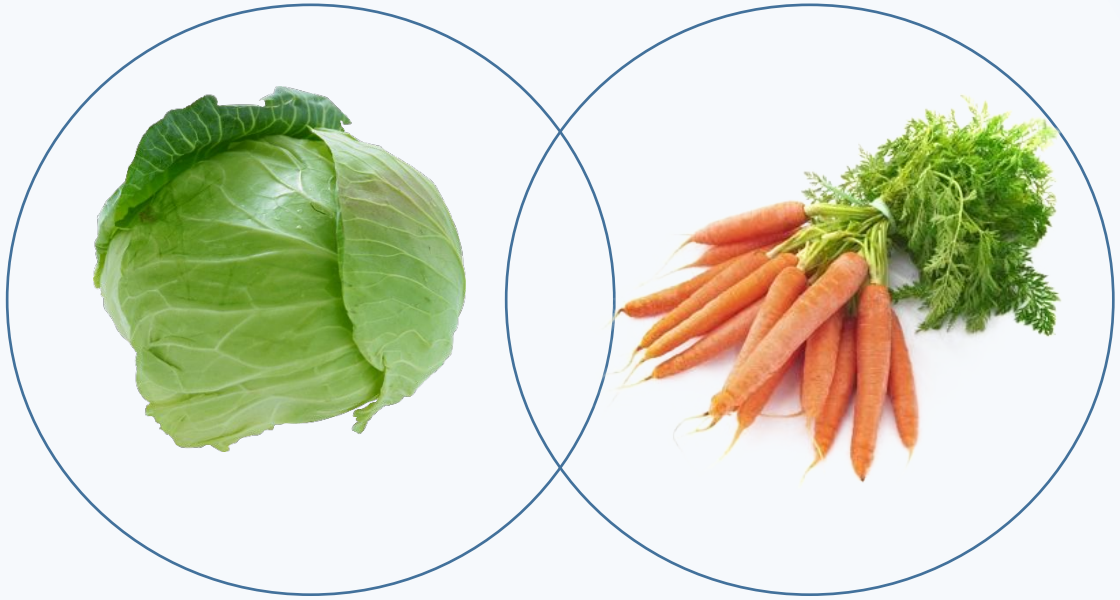

Как описать одним словом картинки
 в кругах? Выбери правильный ответ.

1. Фрукты Ягоды

2. Овощи

3.

МОЛОДЦЫ !