Тіла
і поверхні обертання.
Циліндр.

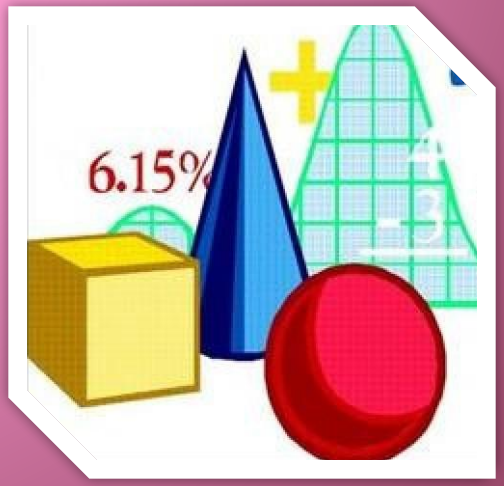

Мета

- Сформувати уявлення про тіло обертання та його поверхню.
- Вивчити означення циліндра
- Навчитися будувати зображення циліндра.
- Навчитися розв'язувати задачі з використанням циліндра .

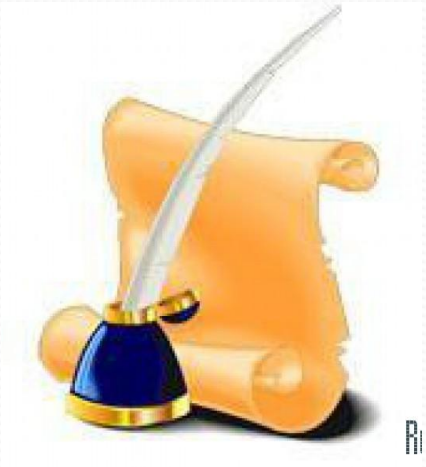

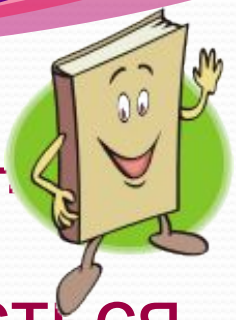

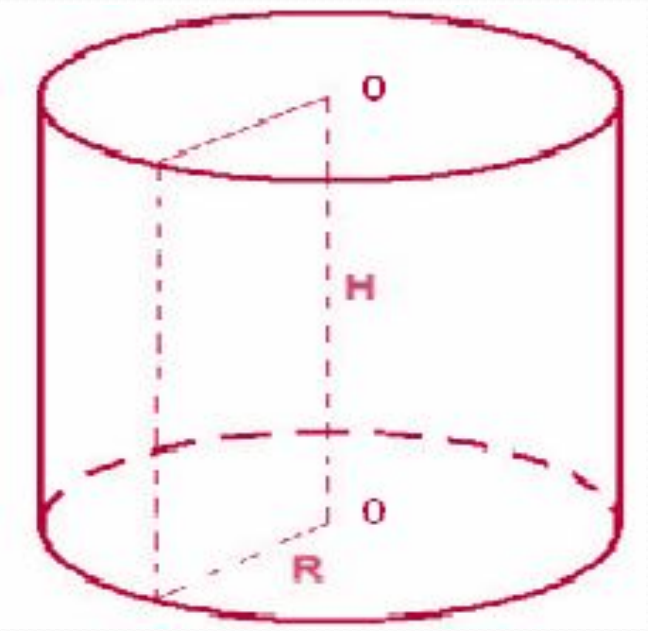

Фігура утворена обертанням геометричн фігури навколо однієї із її сторін називається ***тілом обертання.***

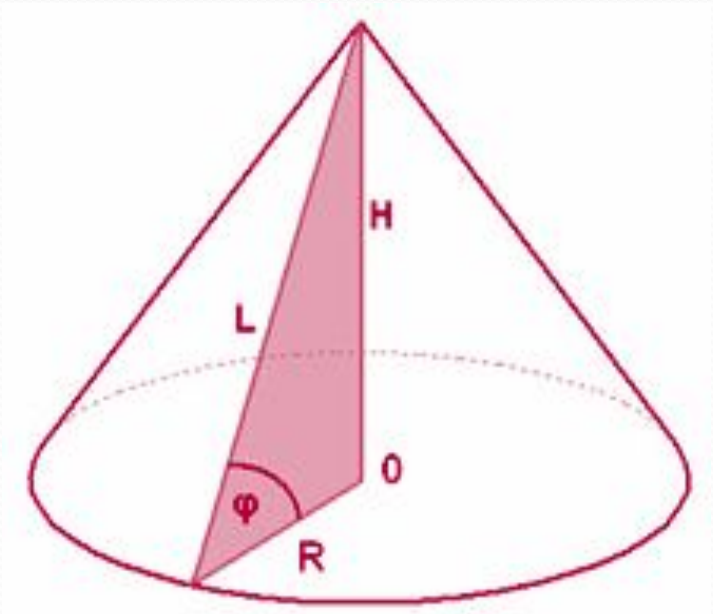

Фігури обертання

- плоскі
- неплоскі
  - Тіла обертання
  - Поверхні обертання
  - інші

Тіла обертання

Циліндр

Ко́нус

Куля і сфера

Циліндр

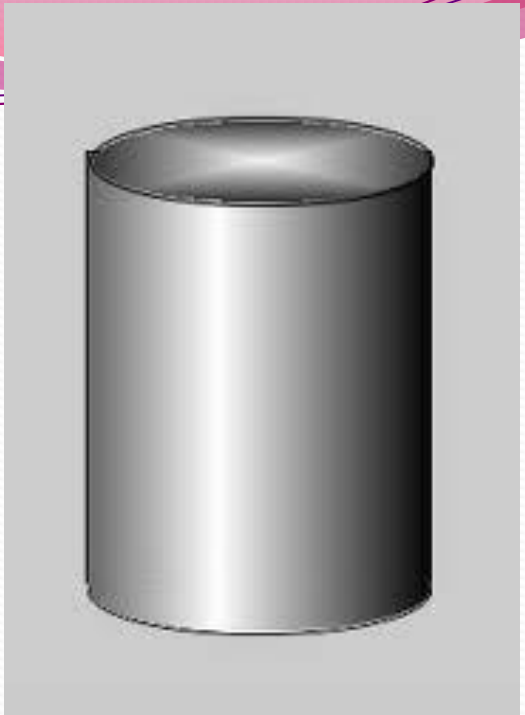

Цилі́ндр (др.-греч. κύλινδρος — валик, каток)

Циліндром (круговим циліндром) називається тіло, що складається з двох кругів, які не лежать в одній площині і суміщаються паралельним перенесенням, та всіх відрізків, що сполучають відповідні точки цих кругів.

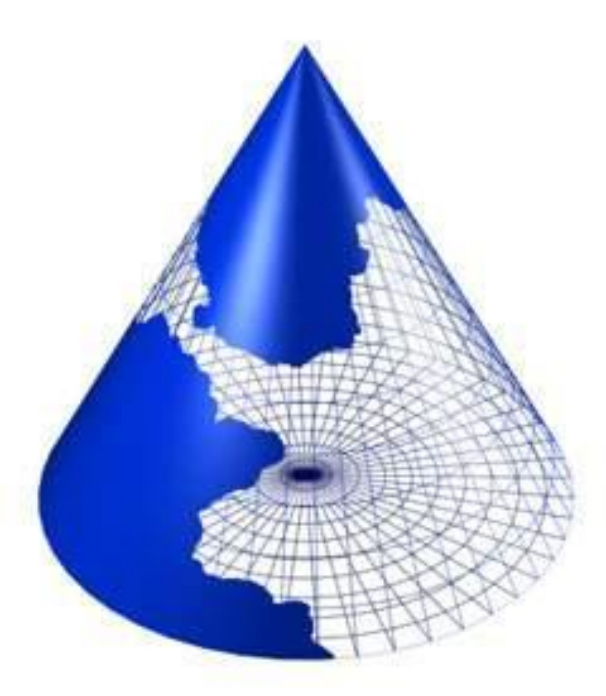

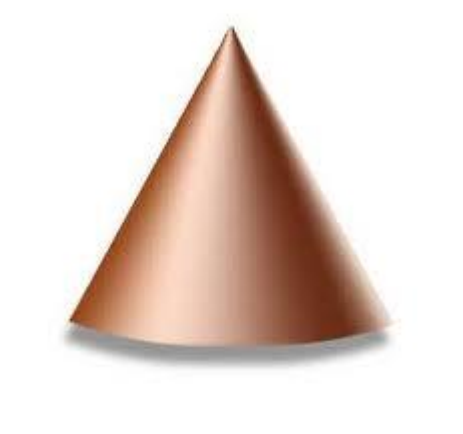

Ко́нус (от др.-греч. κῶνος «шишка»)

Конусом (**круговим конусом**) - називається тіло, яке складається з круга – основи конуса, точки, яка не лежить у площині цього круга – вершини конуса і всіх відрізків, що сполучають вершину конуса з точками основи.

Конус утворений обертанням прямокутного трикутника навколо одного з катетів

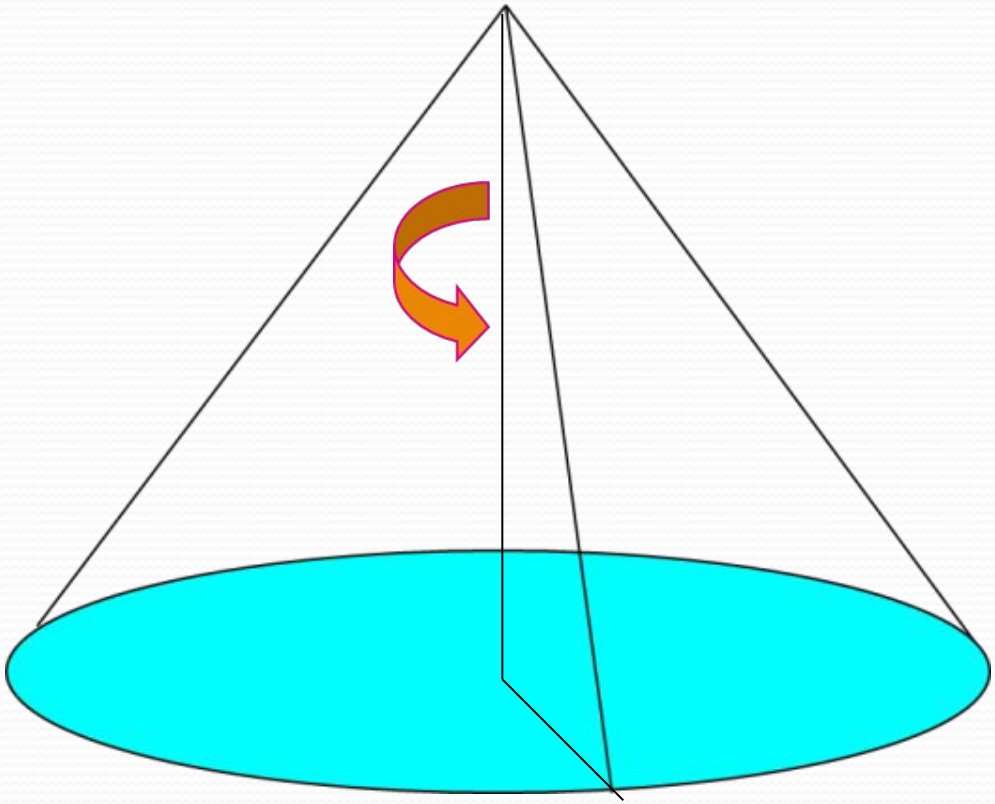

Куля і сфера

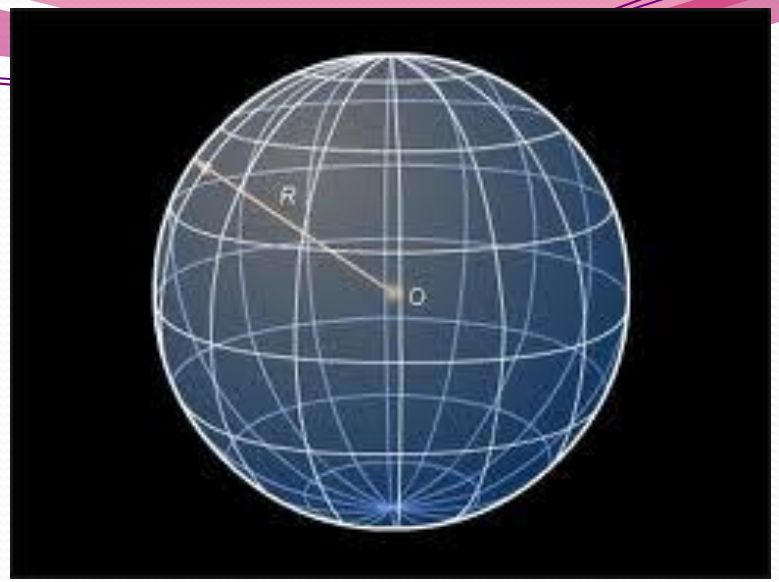

Кулею називається тіло, що складається з усіх точок простору, які знаходяться від даної точки на відстані, не більшій за дану.

Сфера

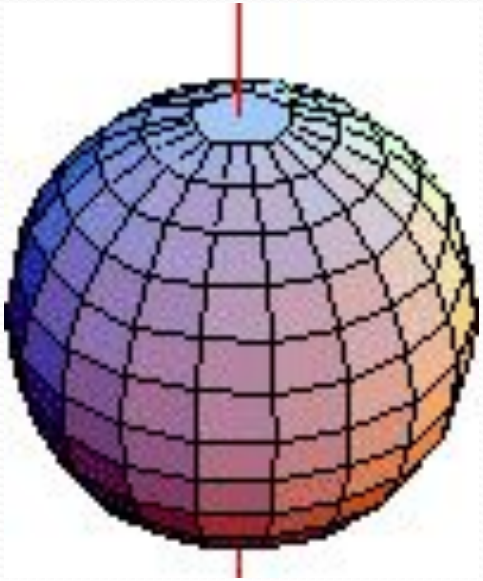

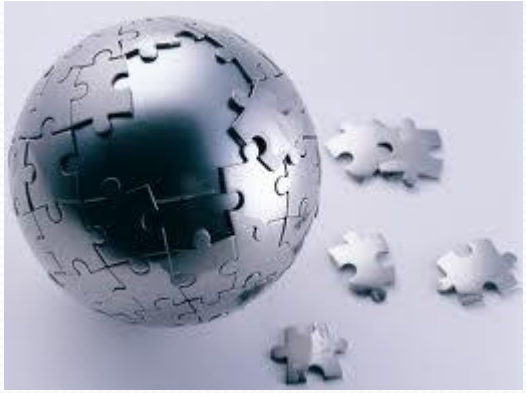

Межа кулі називається

кульовою поверхнею або ***сферою***.

Світ навколо нас

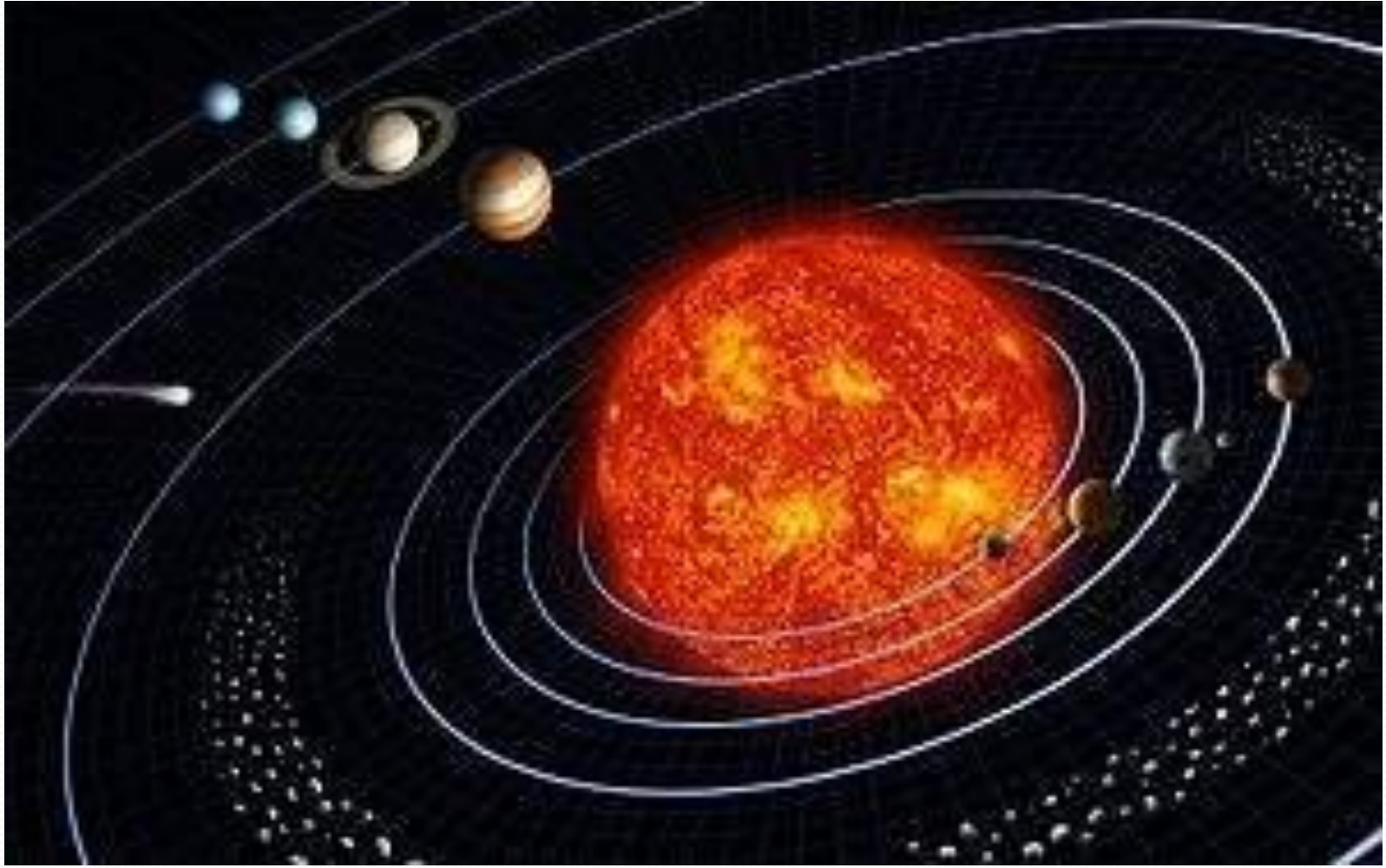

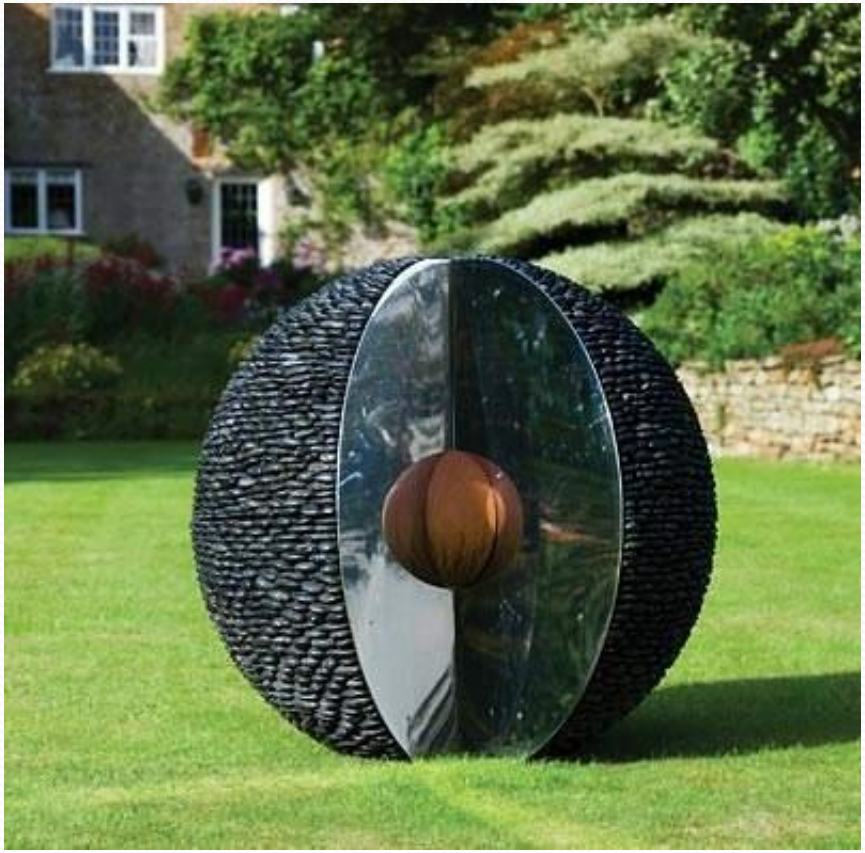

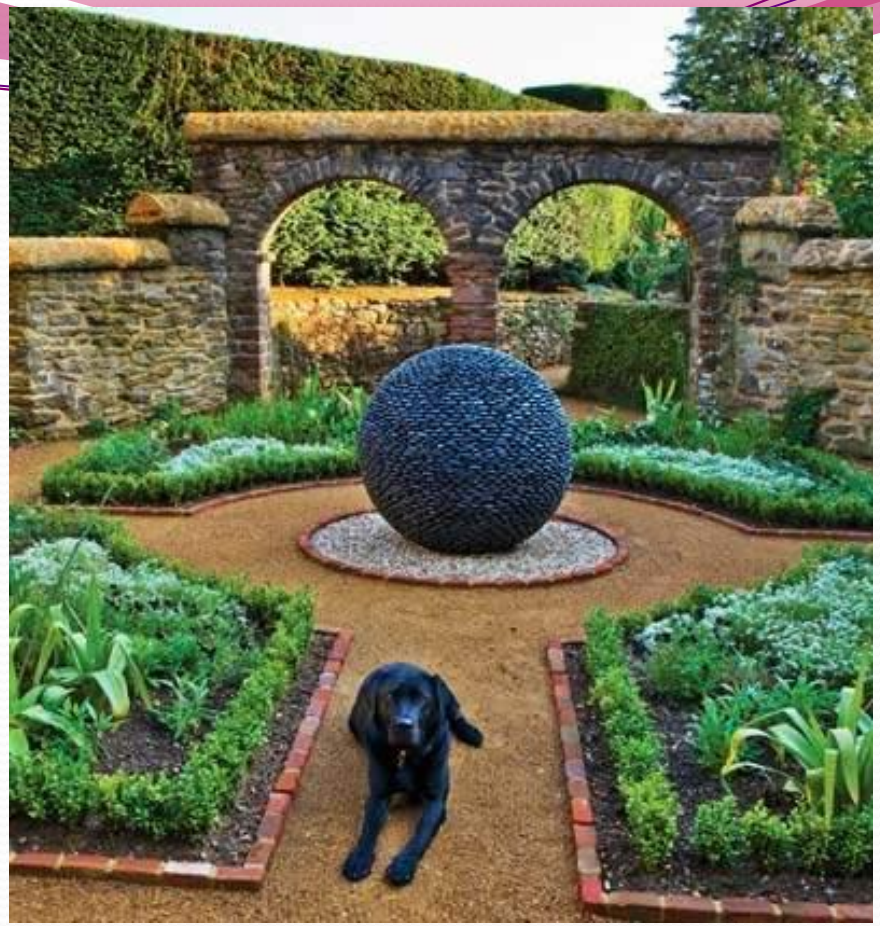

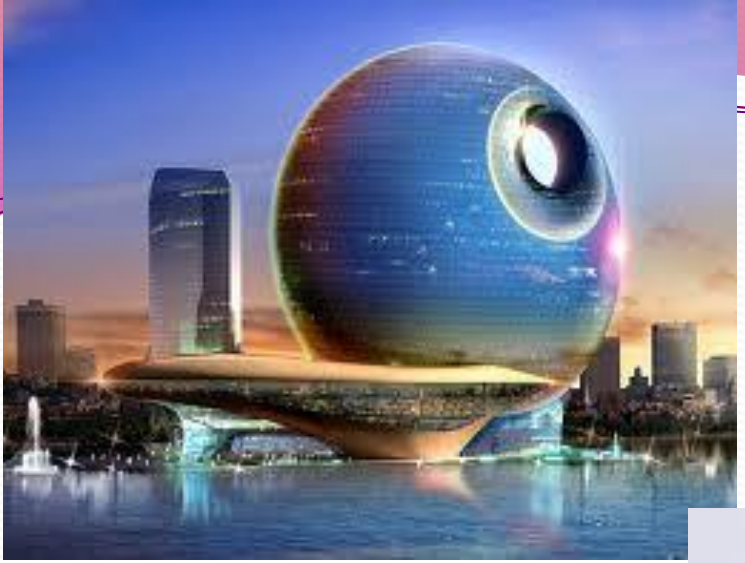

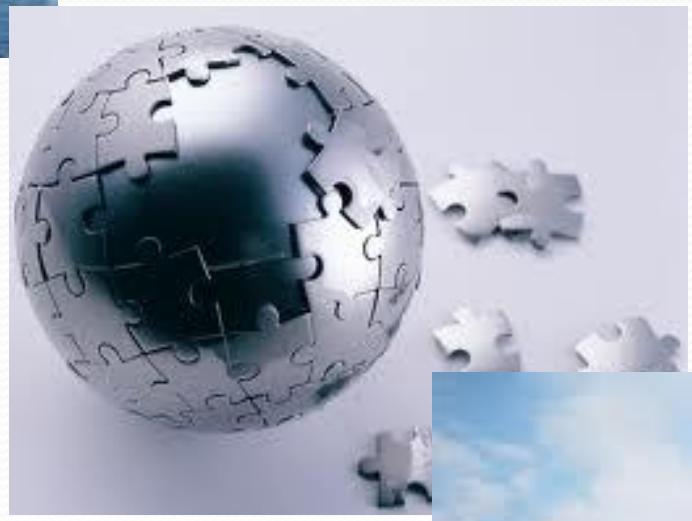

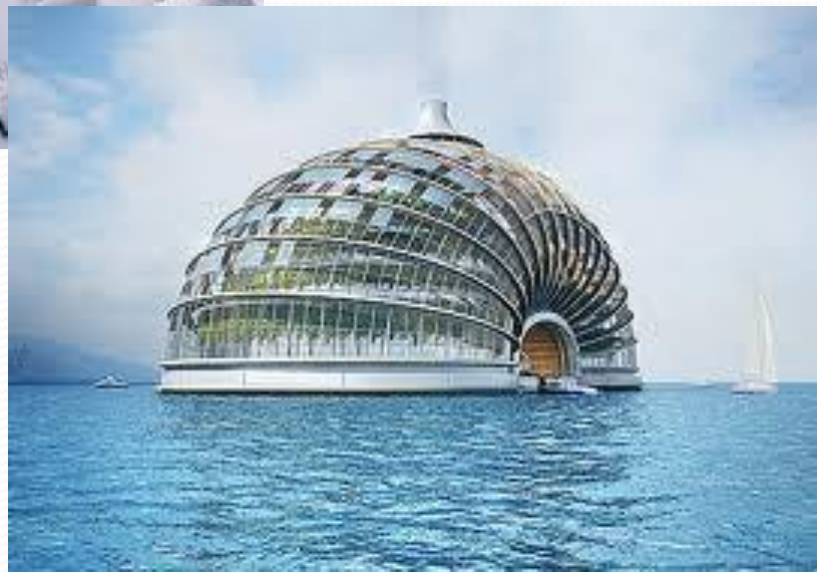

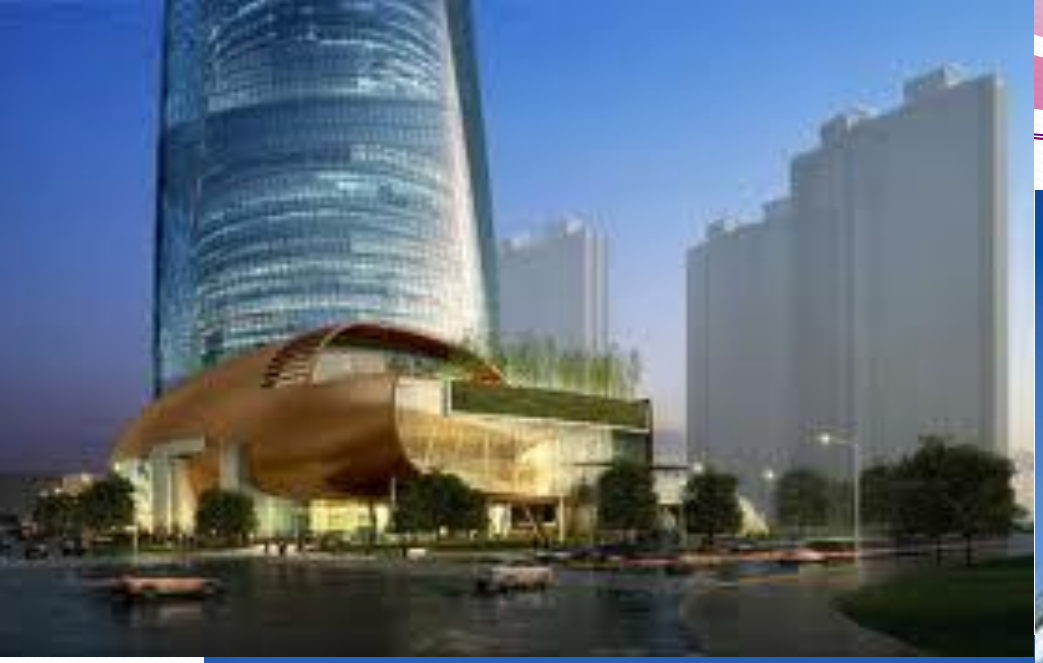

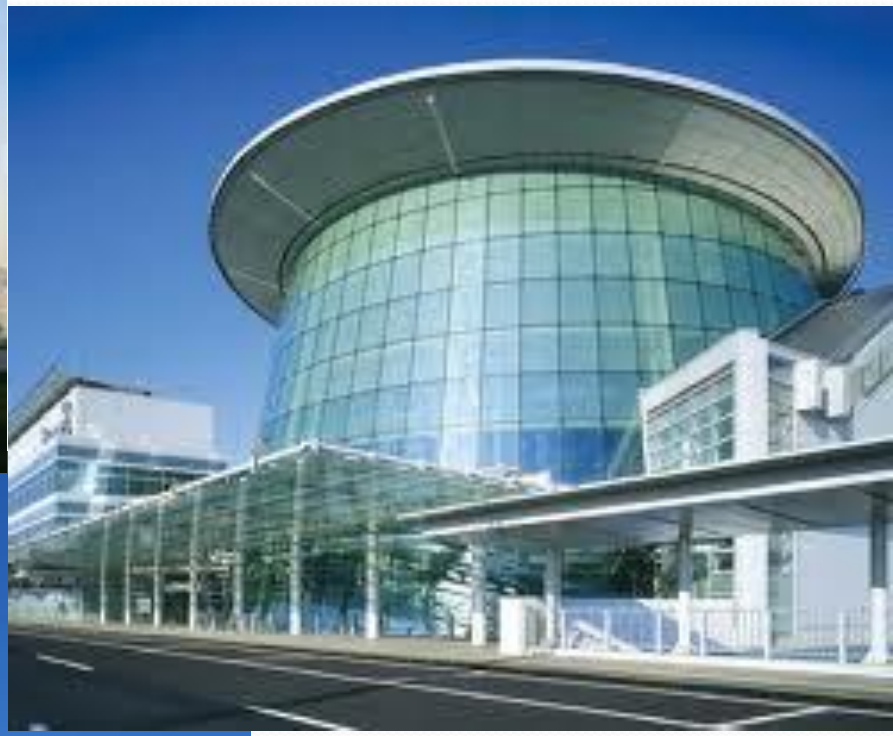

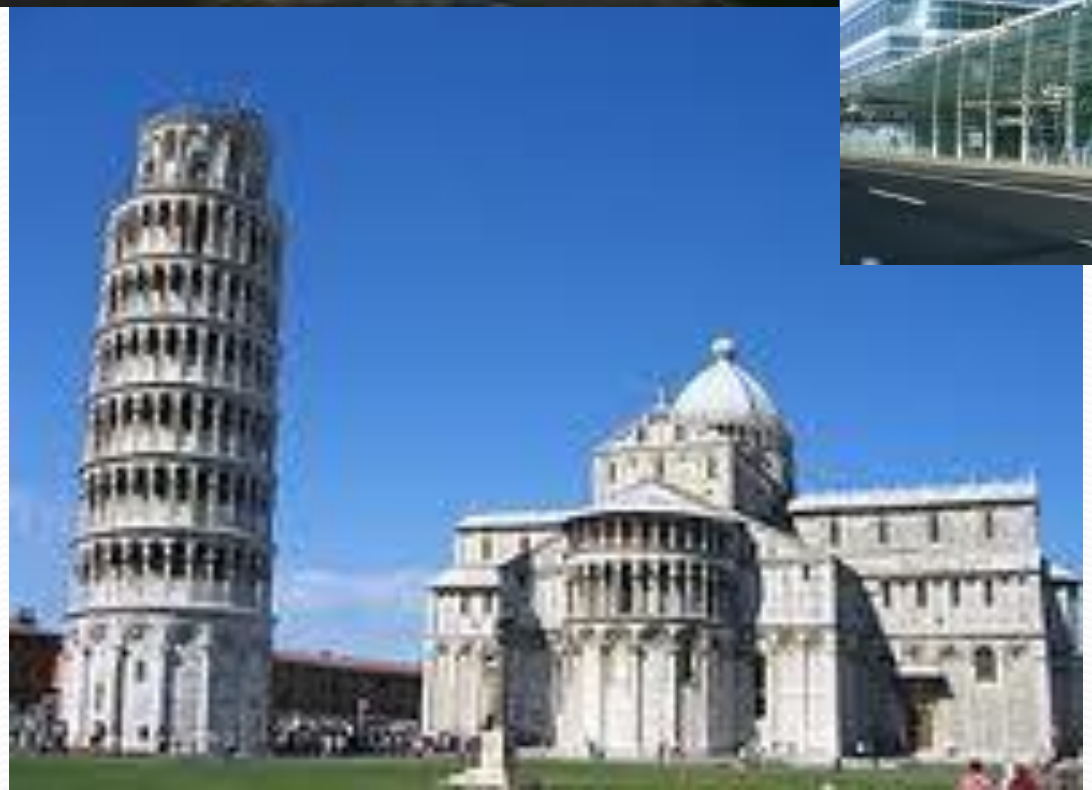

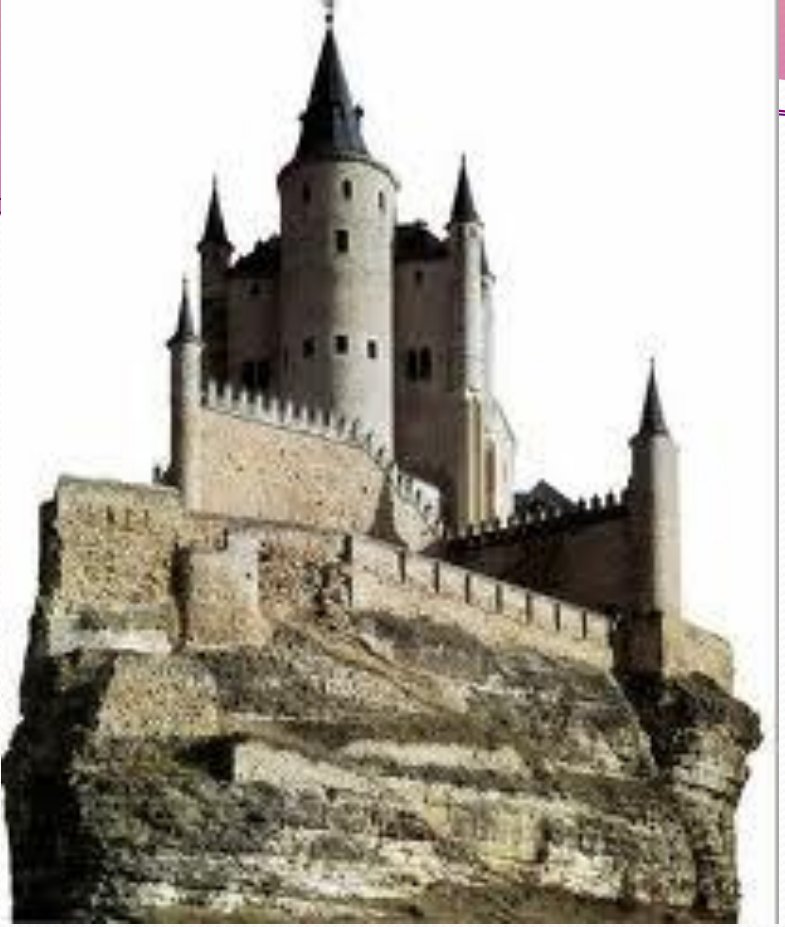

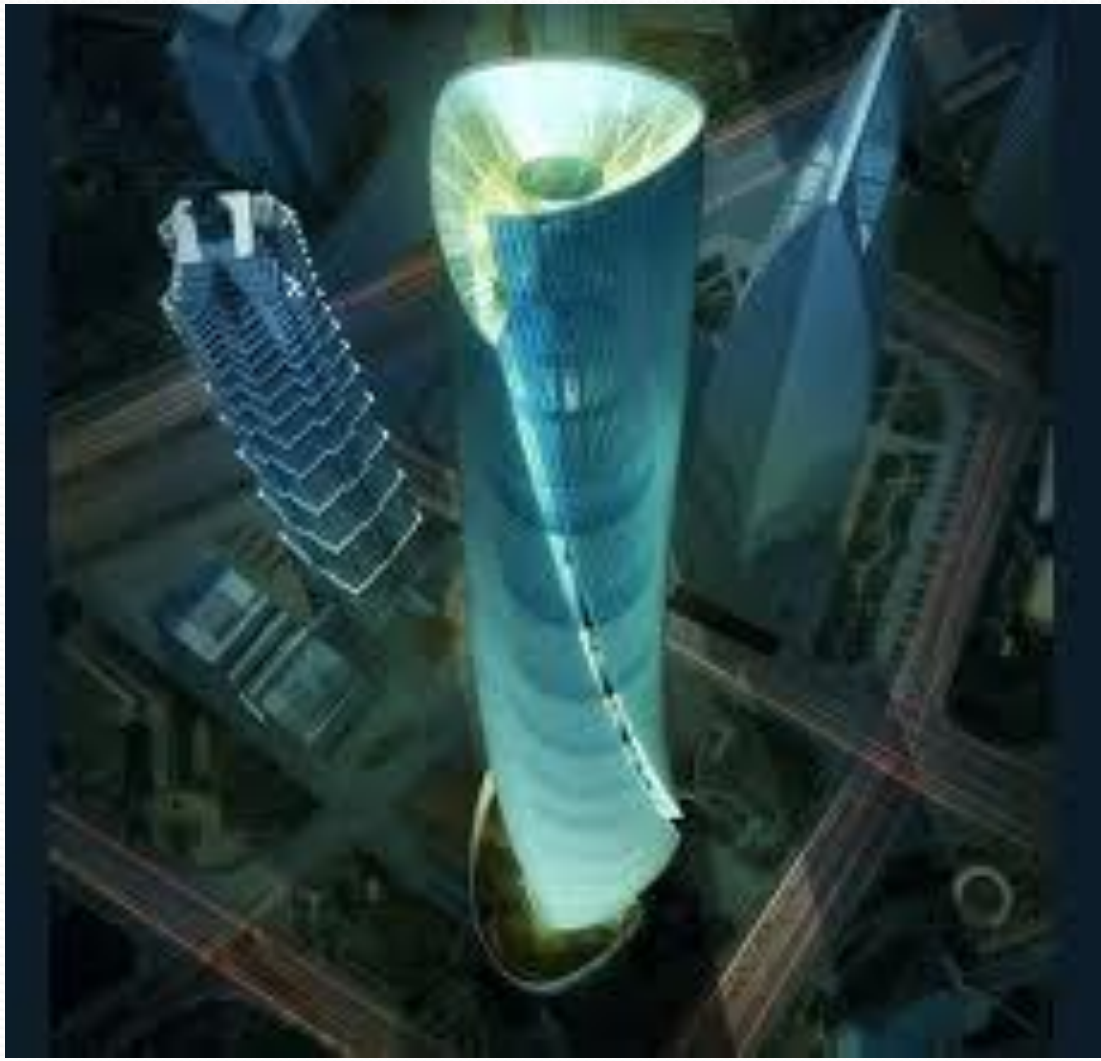

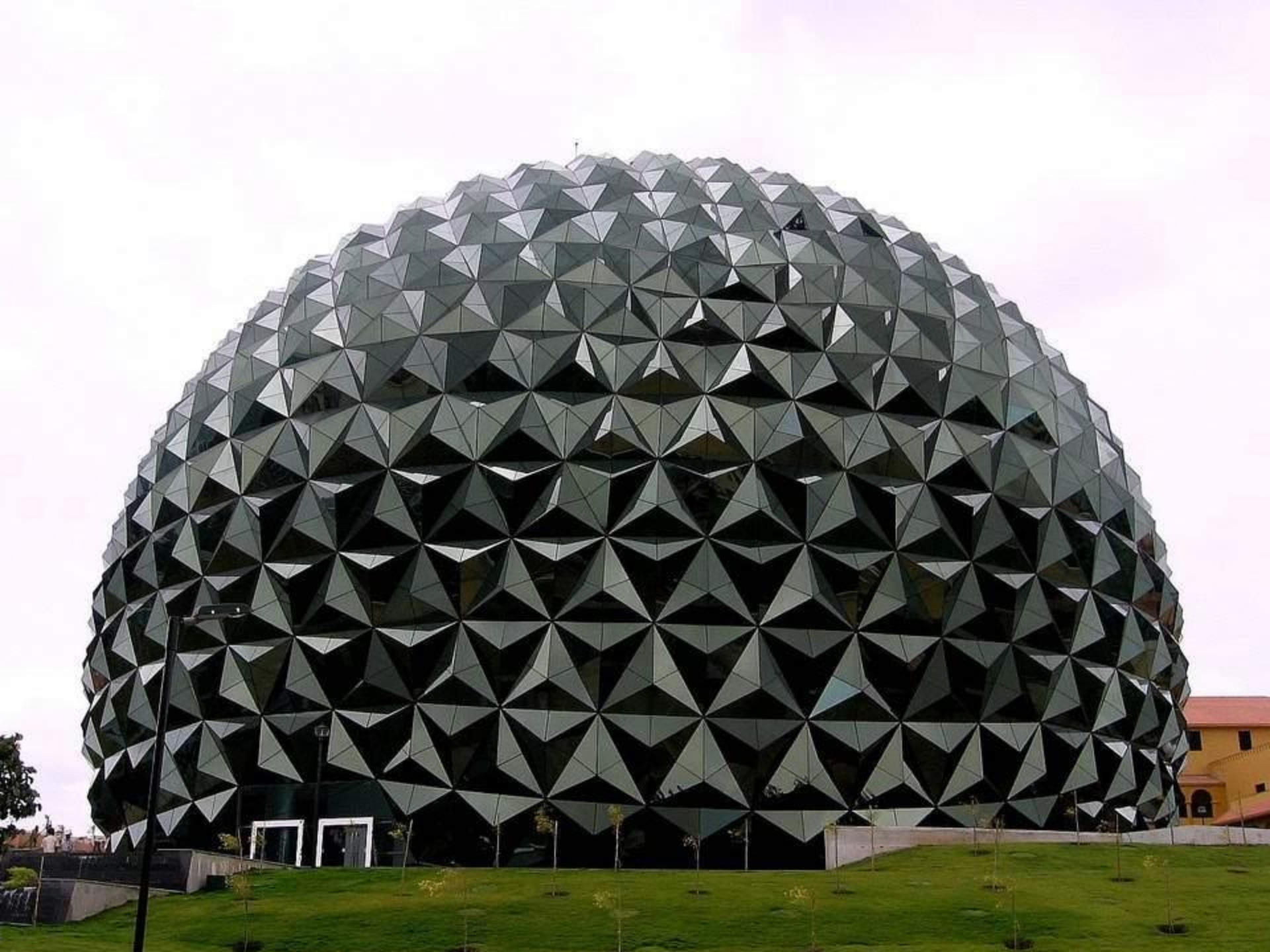

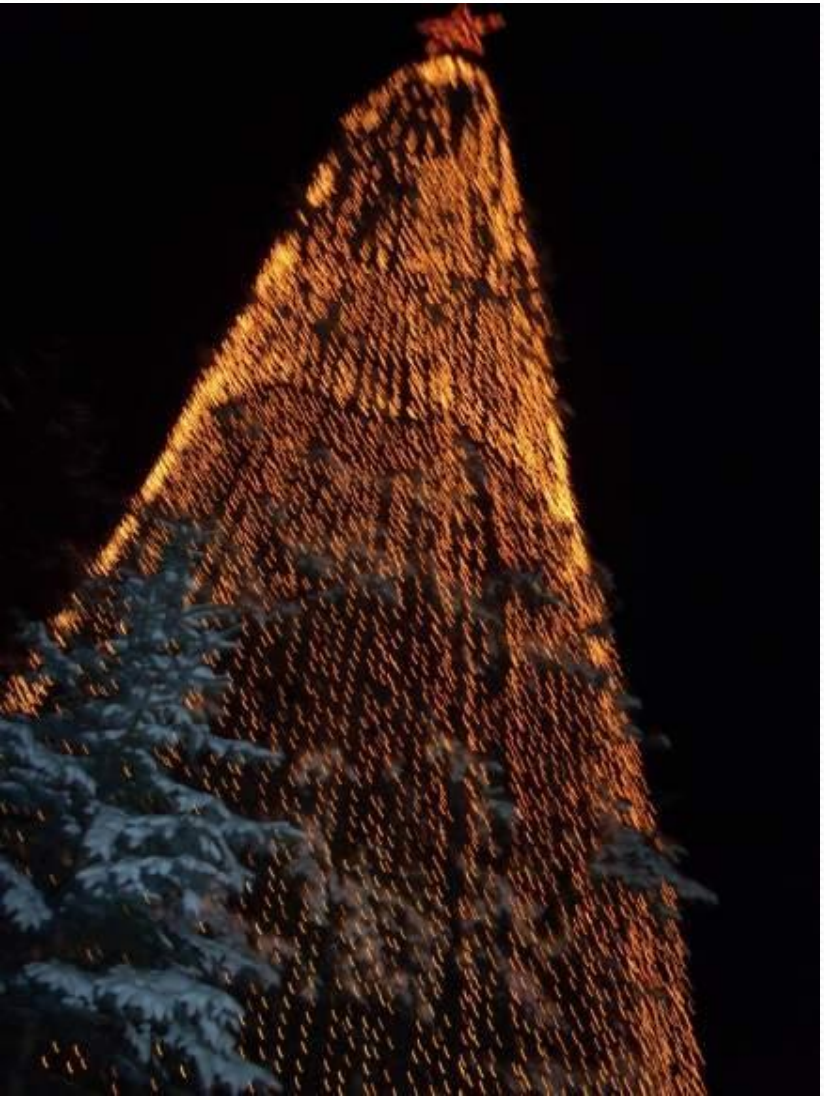

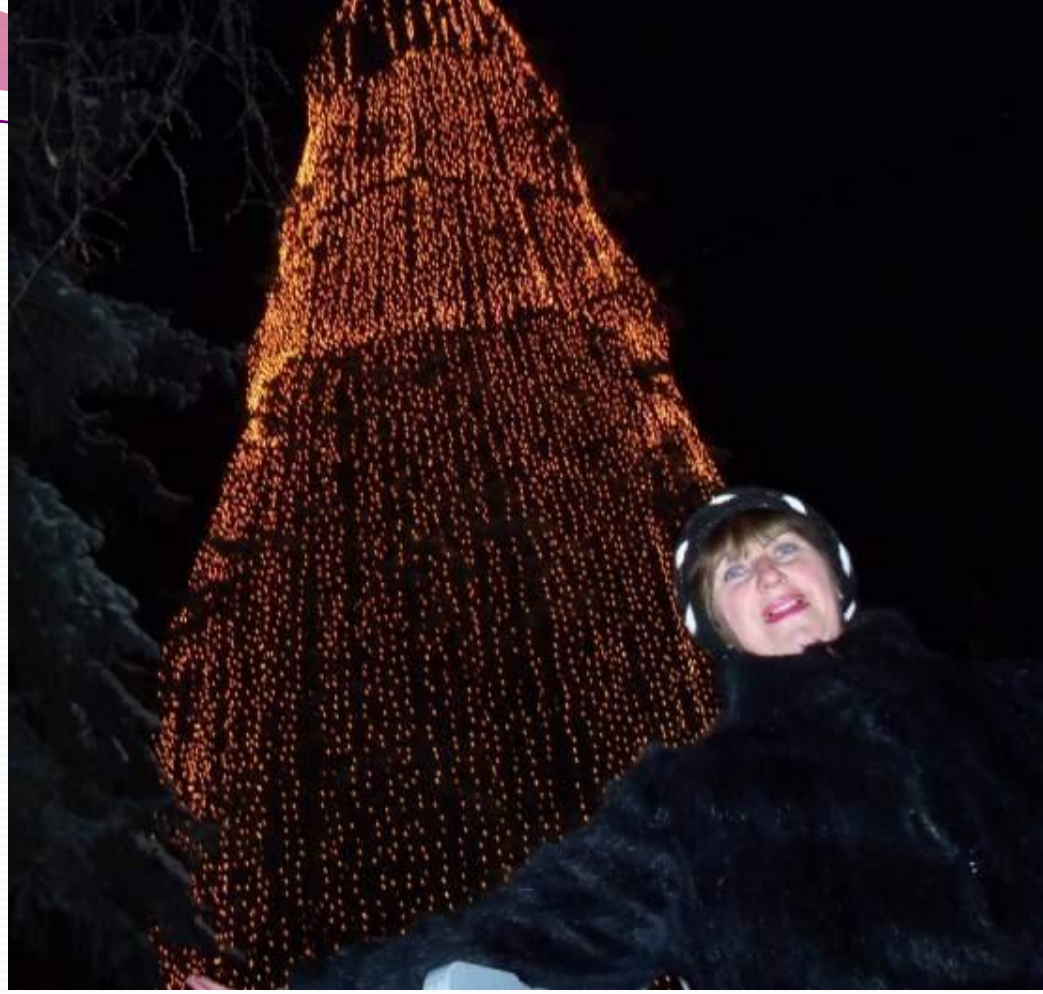

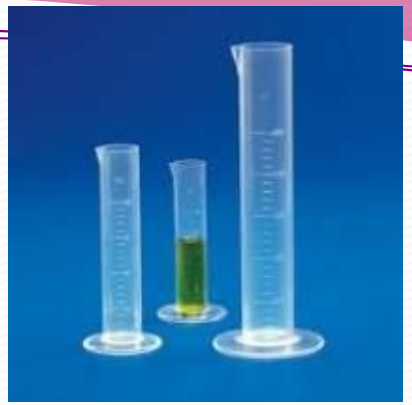

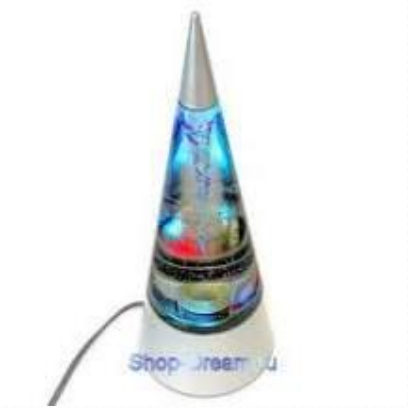

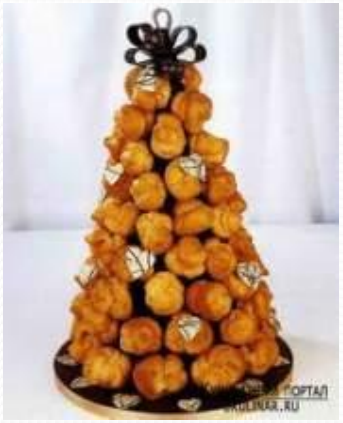

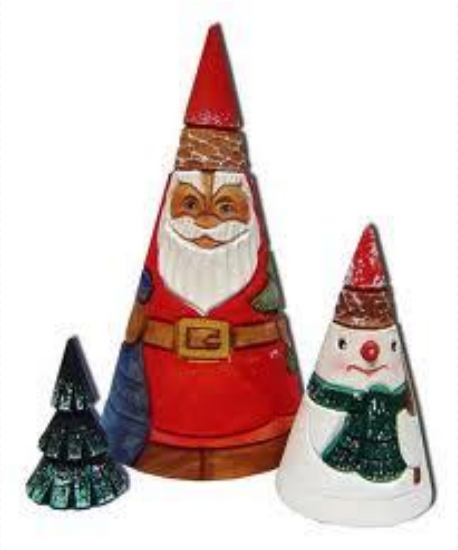

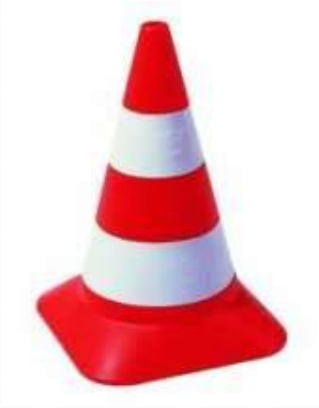

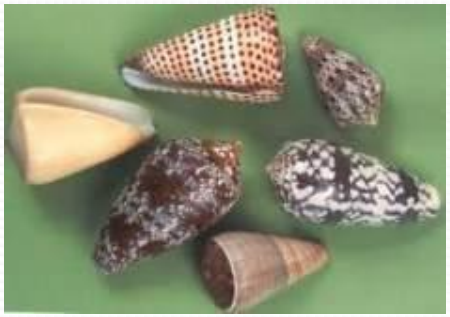

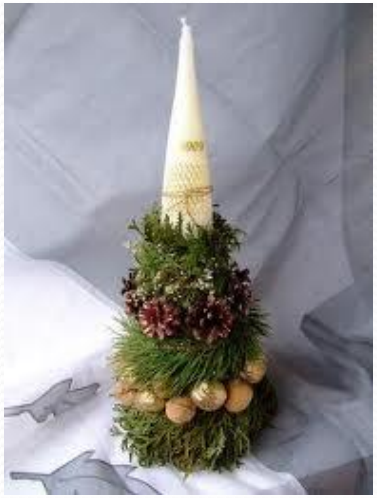

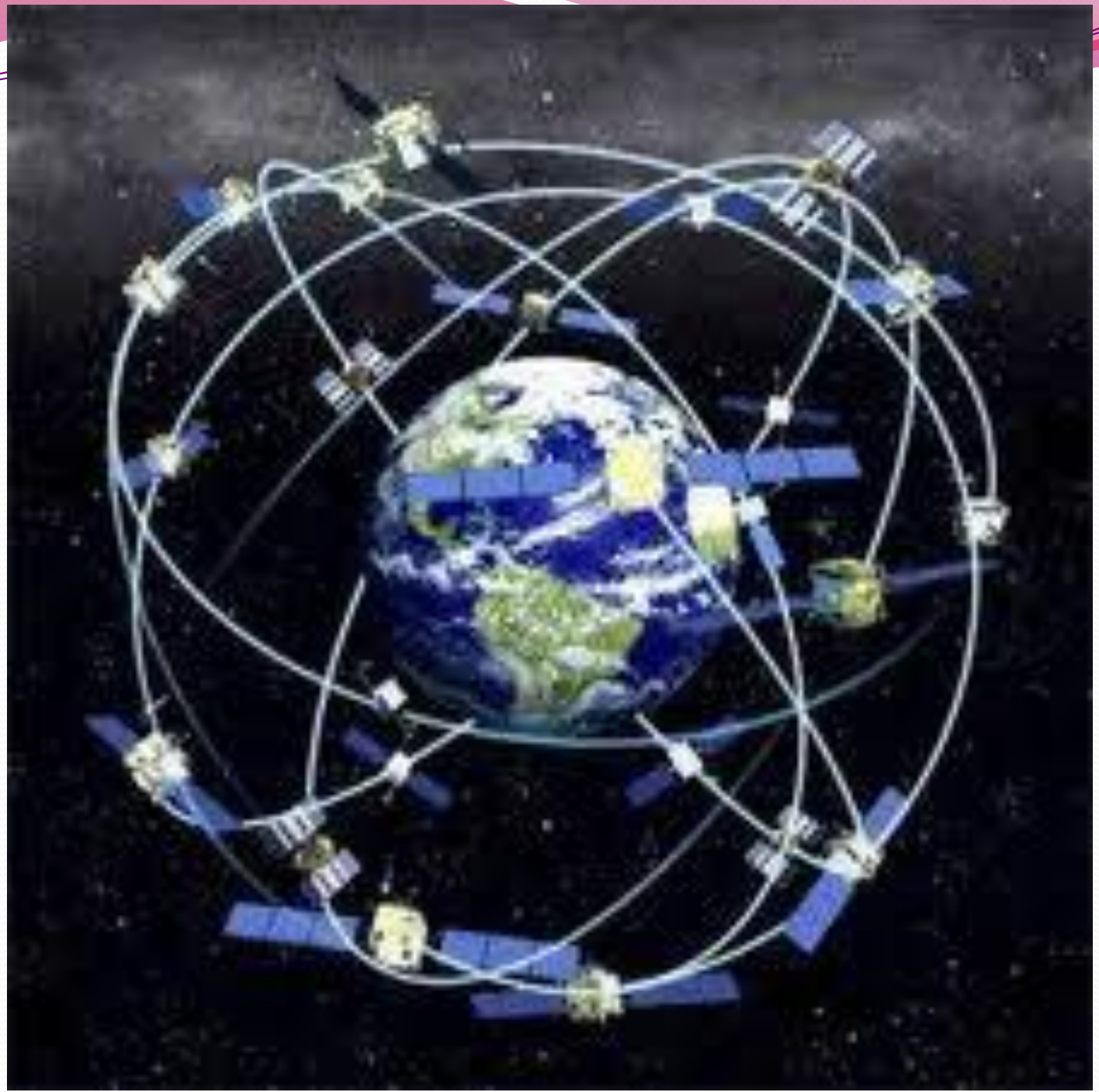

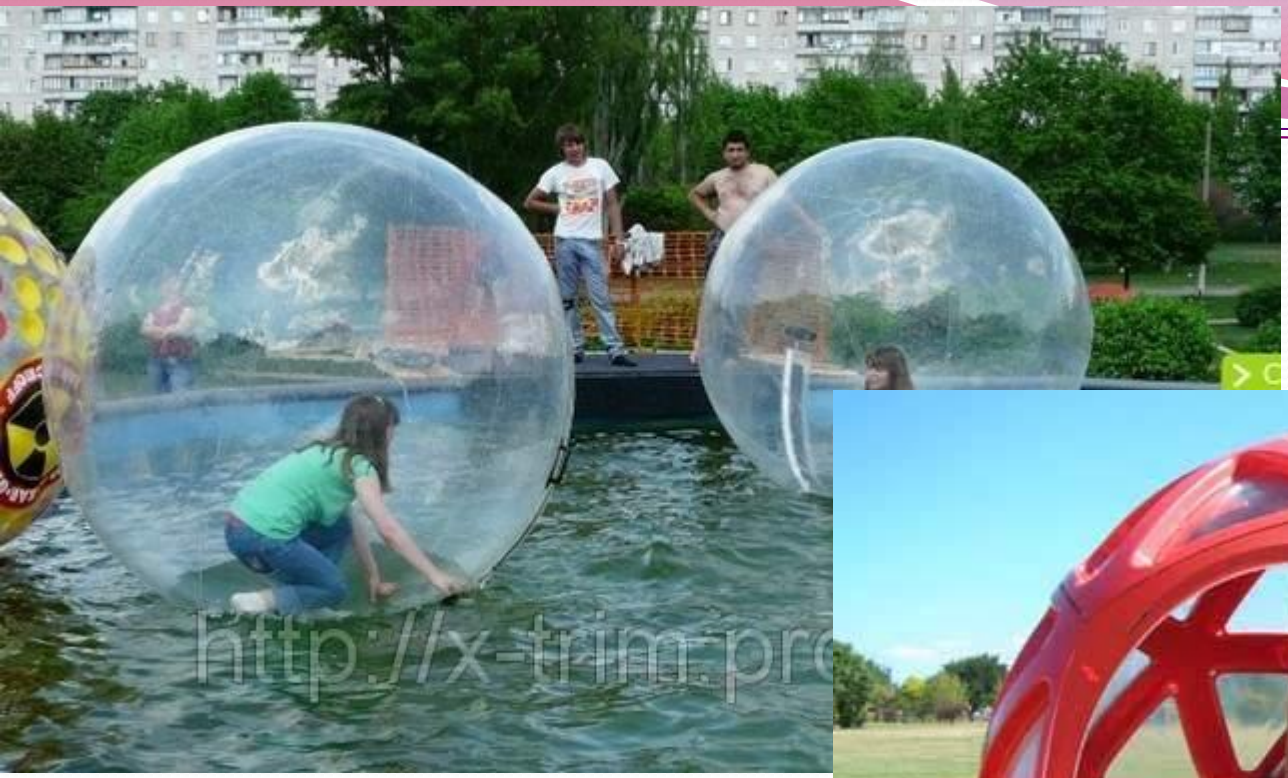
http://x-trim.pro

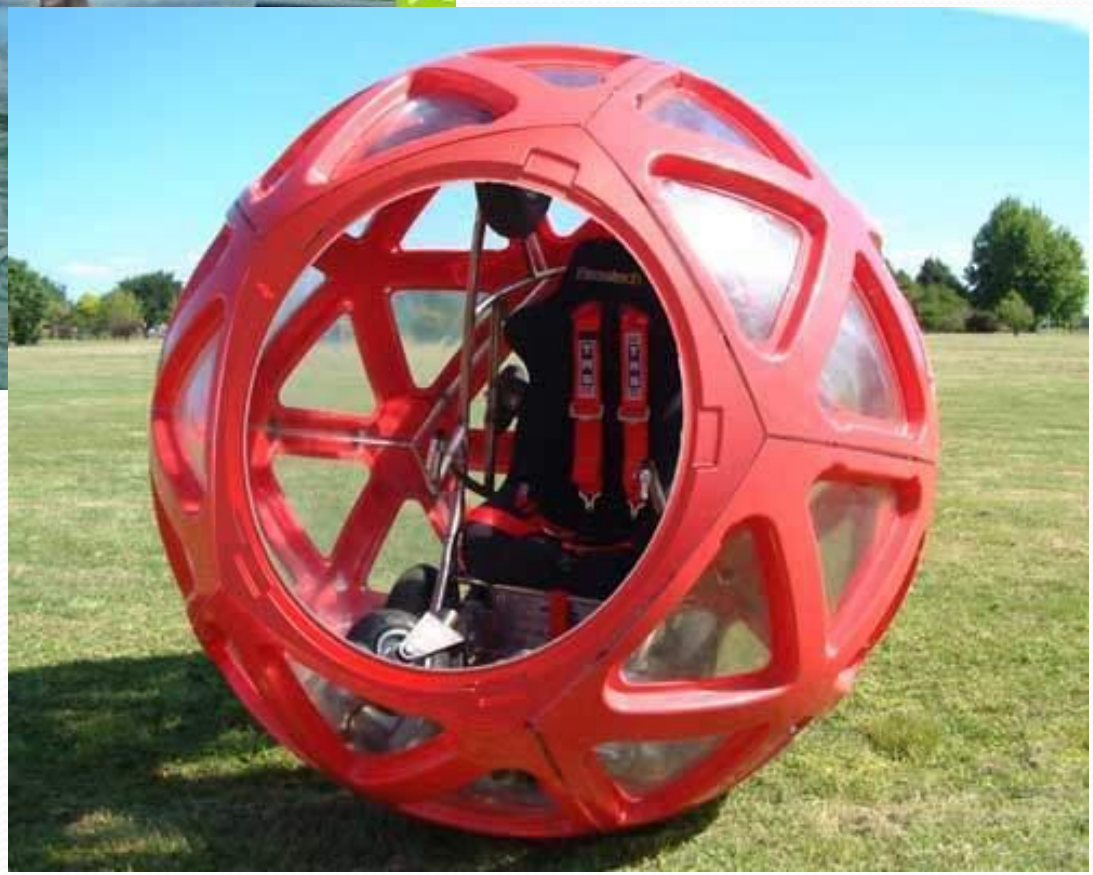

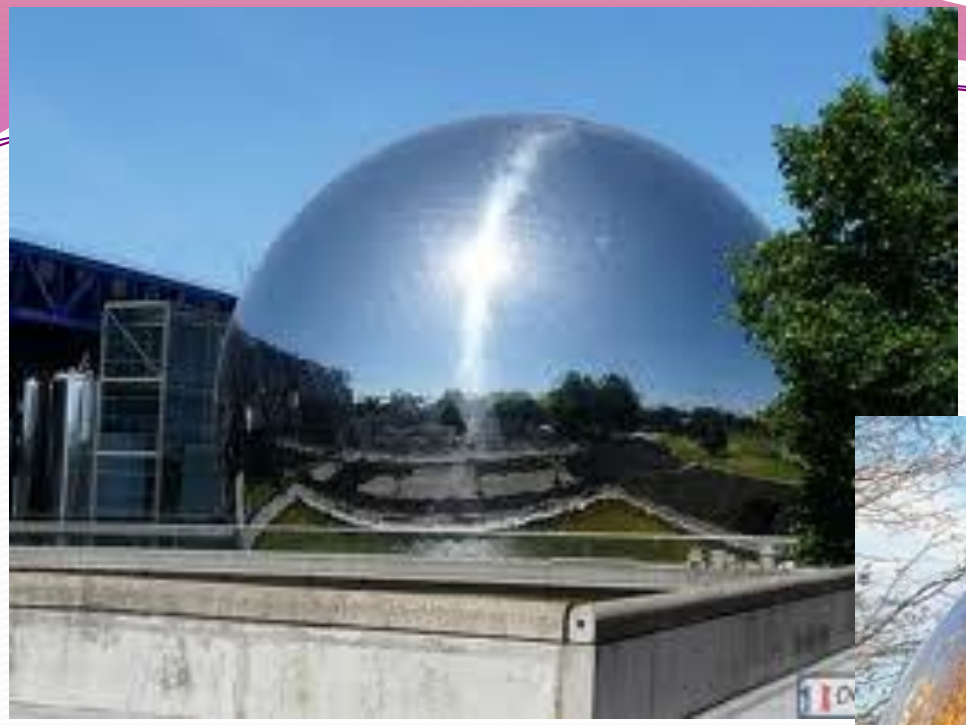

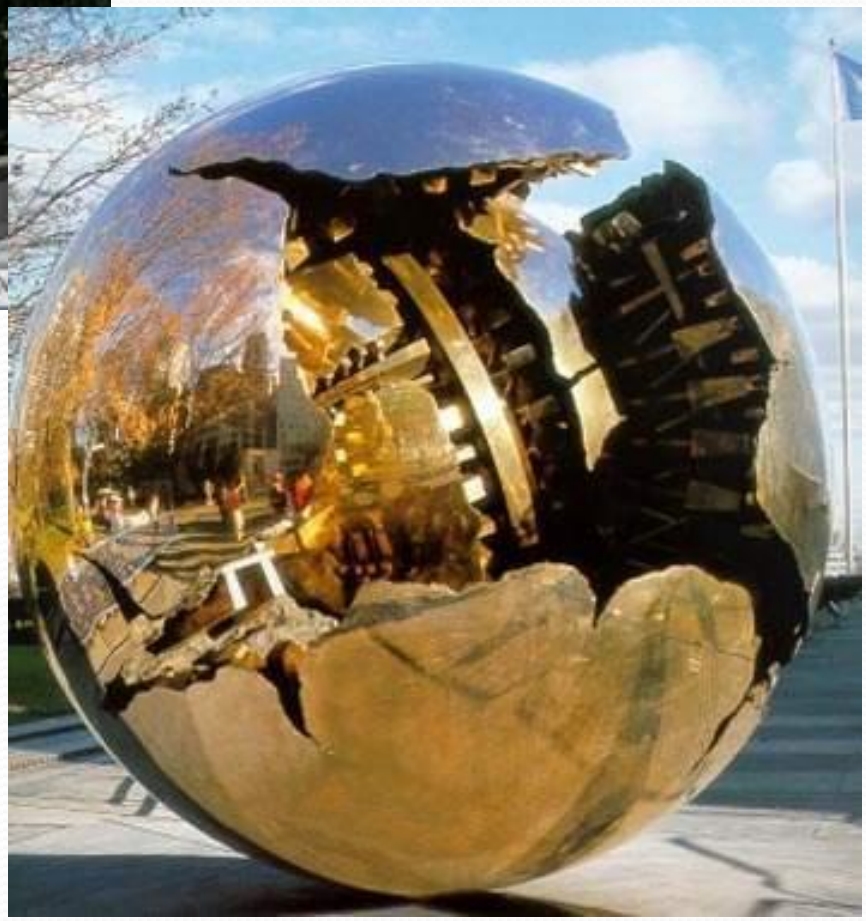

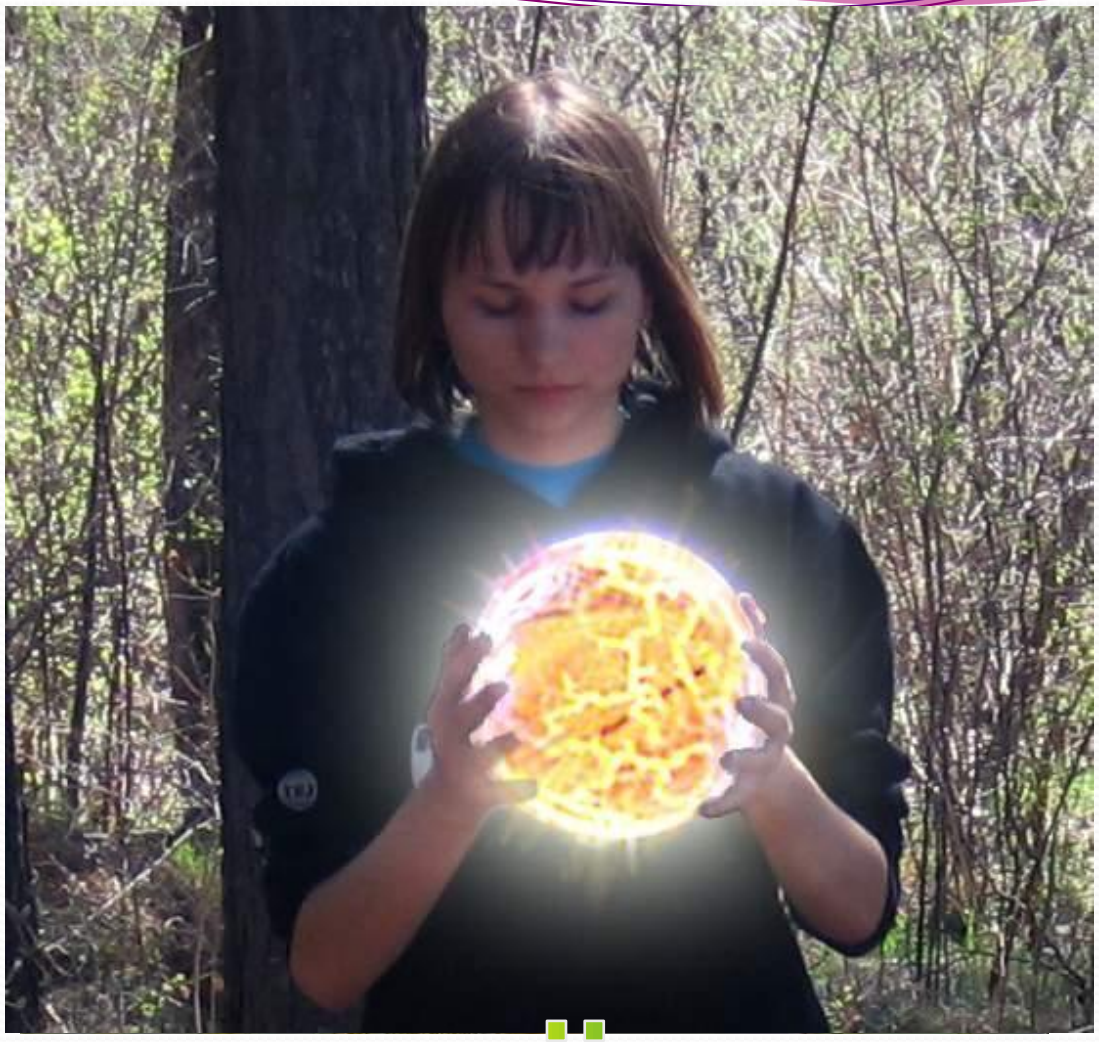

Світ в твоїх руках!

Циліндр

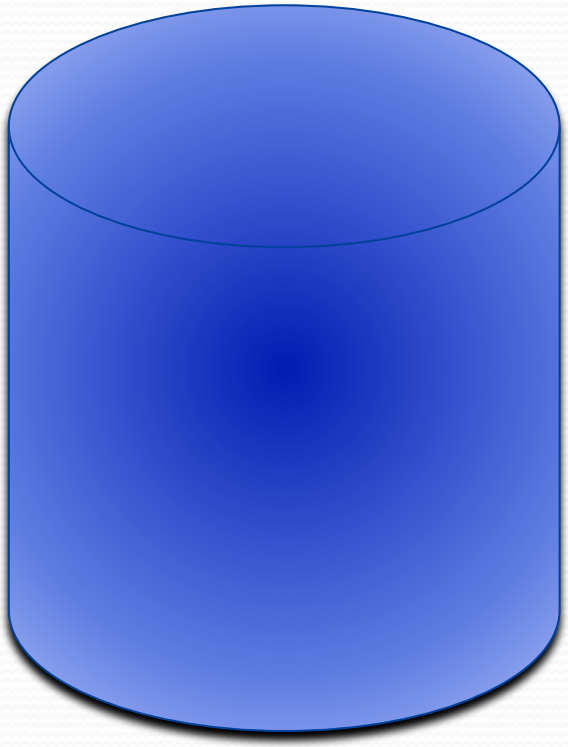

Фігура, утворена обертанням прямокутника навколо його сторони

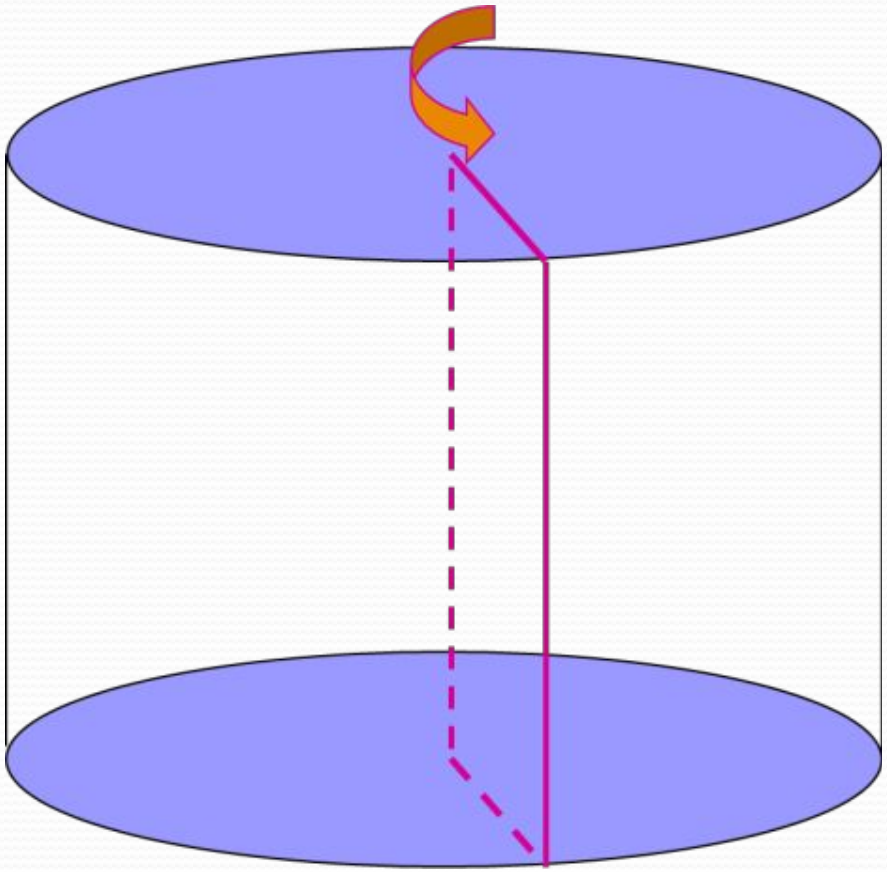

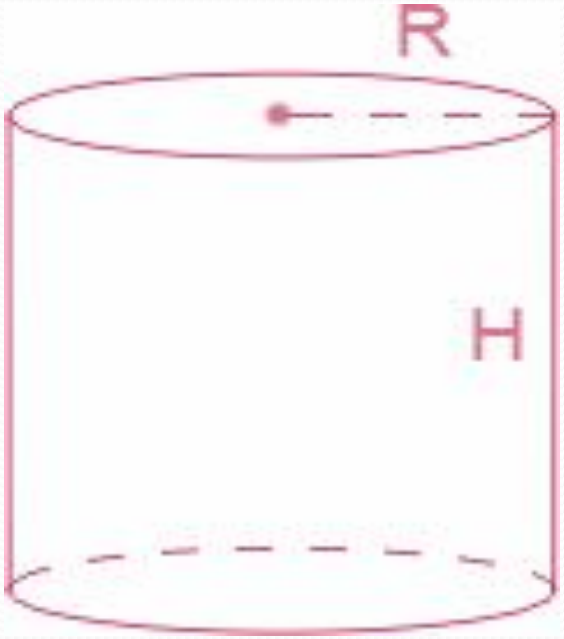

Круговим циліндром називається тіло, яке складається з двох кругів, що не лежать в одній площині й суміщаються паралельними перенесенням, і всіх відрізків, що сполучають відповідні точки цих кругів.

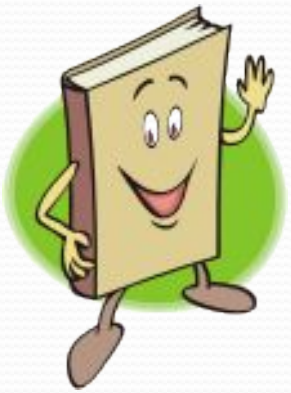

Основні елементи

- Основи циліндра
- Бічна поверхня
- Твірна циліндра
- Висота циліндра
- Розгортка циліндра

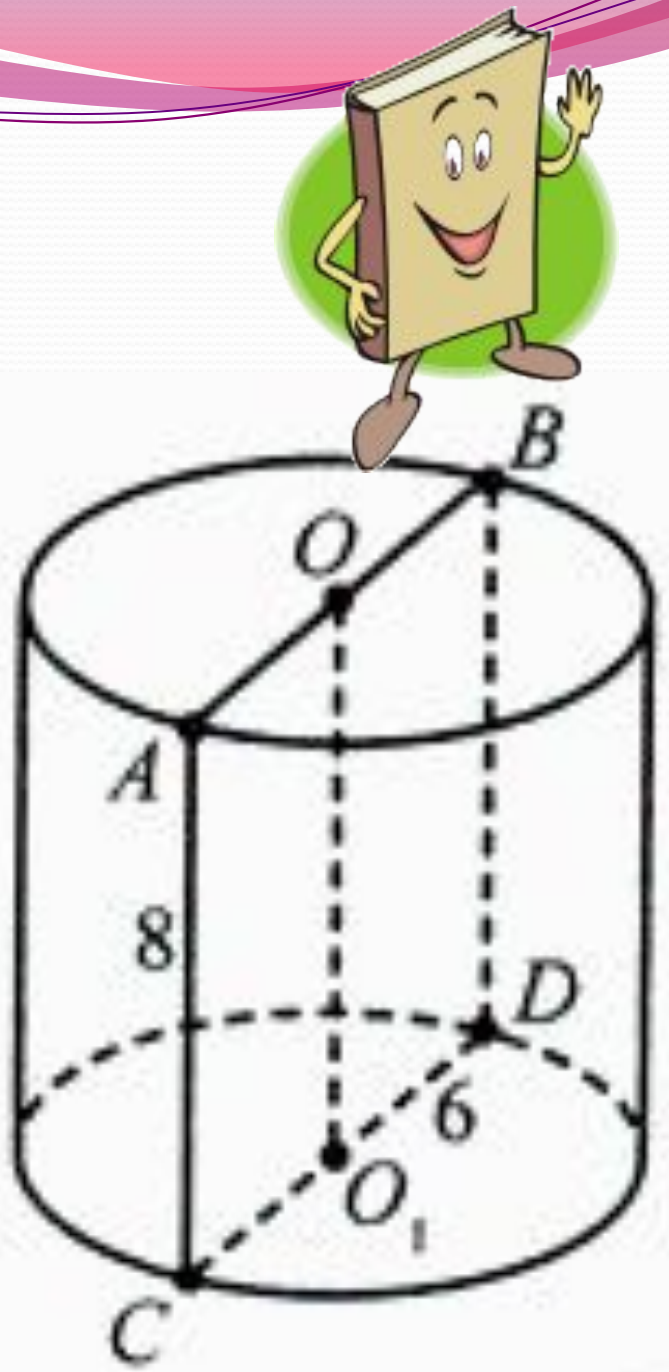

- **Радіус циліндра** — це радіус його основи.
- **Твірні циліндра** – це відрізки, що сполучають точки кіл кругів.
- **Висота циліндра** — відстань між площинами його основ.
- Твірні циліндра паралельні й рівні.

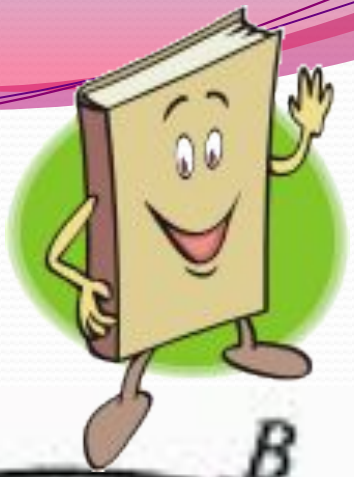

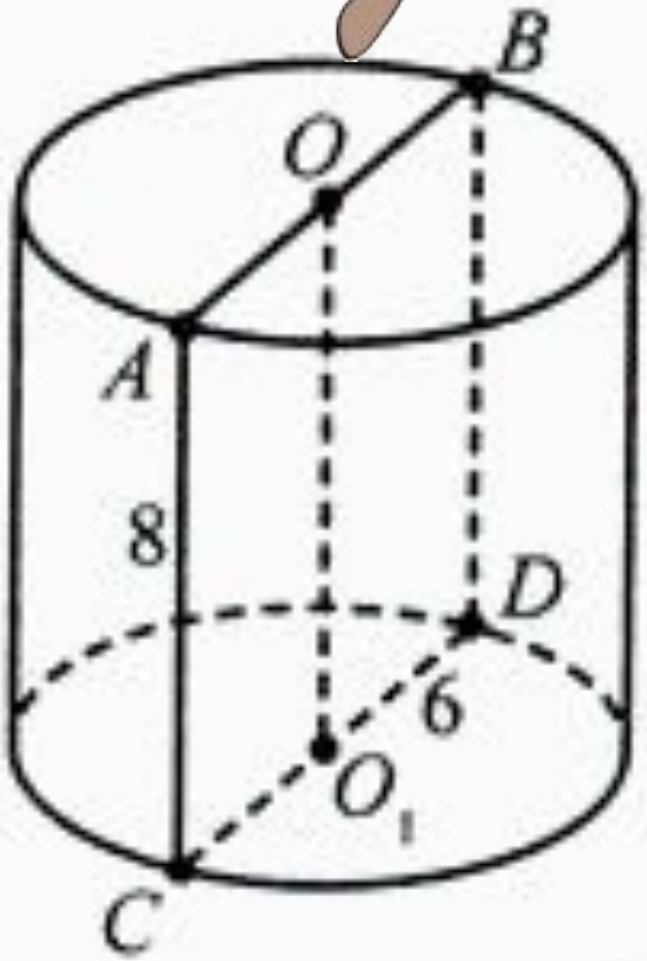

- **Віссю циліндра** називається пряма, яка проходить через центри основ.
- Вісь циліндра паралельна твірним.
- Основи циліндра рівні й лежать у паралельних площинах.
- Твірні циліндра паралельні й рівні.

Площа бічної поверхні циліндра

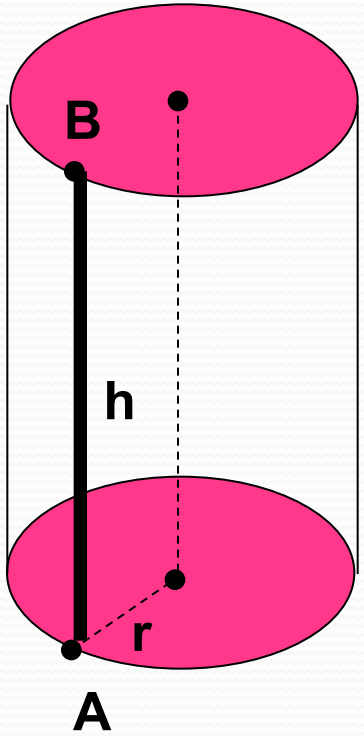

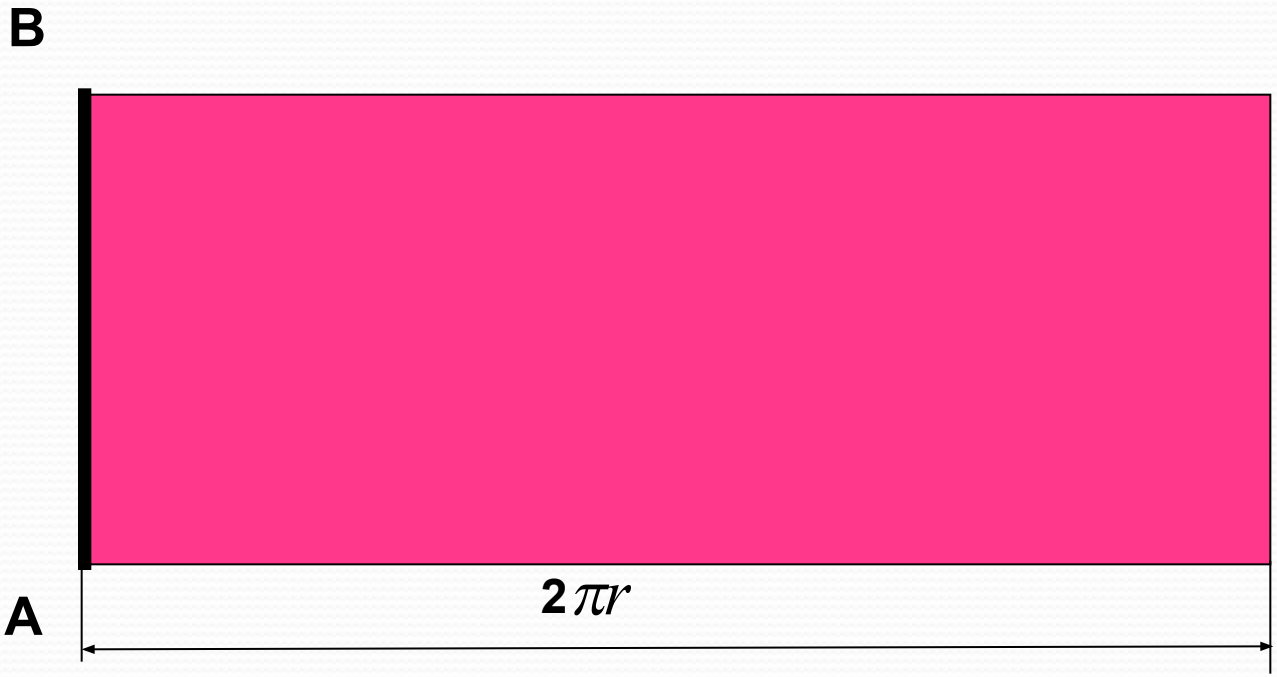

$$S_б = 2\pi r\ h$$

Розгортка циліндра. Площа повної поверхні циліндра

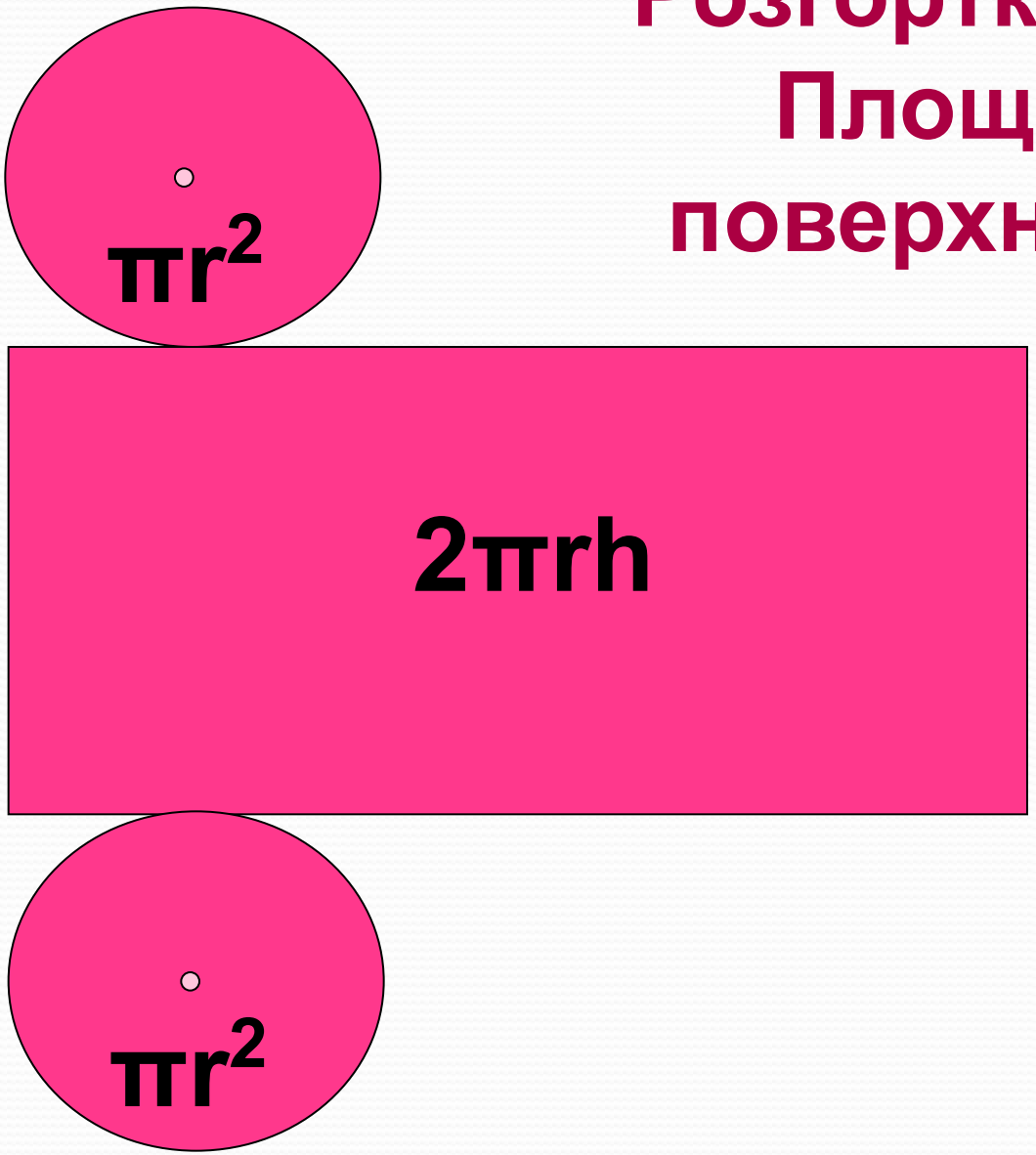

$$S_{повн} =$$

$$= S_б + 2S_{основи} =$$

$$= 2\pi rh + 2\pi r^2$$

Повторимо циліндр

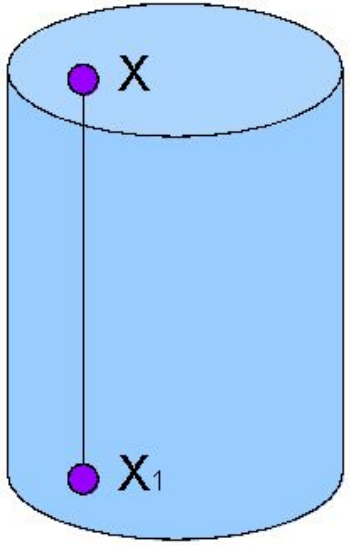

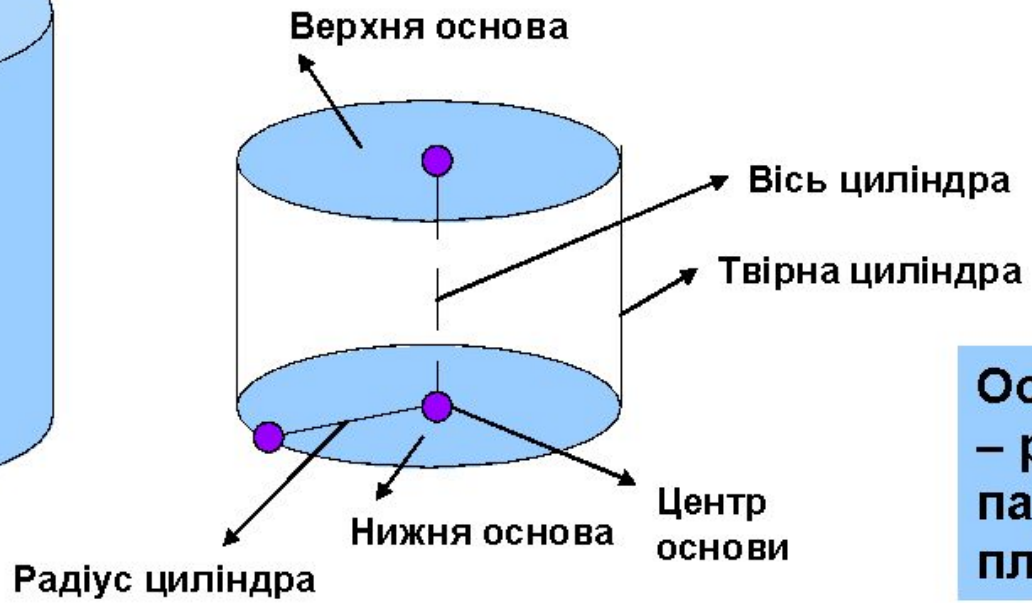

Циліндром називається тіло, що складається з двох кругів, які не лежать в одній площині і суміщаються паралельним перенесенням, і всіх відрізків, що сполучають що сполучають відповідні точки цих кругів.

Основи циліндра – рівні і лежать в паралельних площинах

Поверхня циліндра

Поверхня циліндра складається з 2 основ і бічної поверхні.

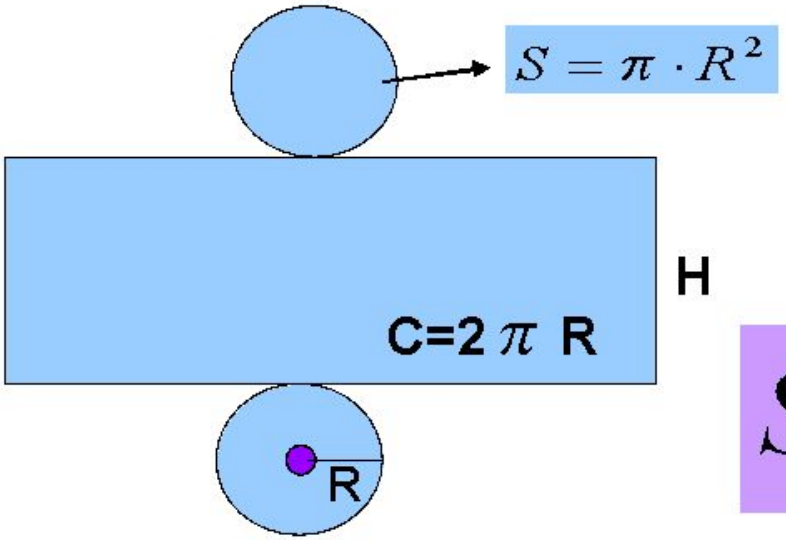

Бічна поверхня являє собою прямокутник

$$S_б = 2\pi RH$$

$$S_п = 2\pi RH + 2\pi R^2$$

Задача1.

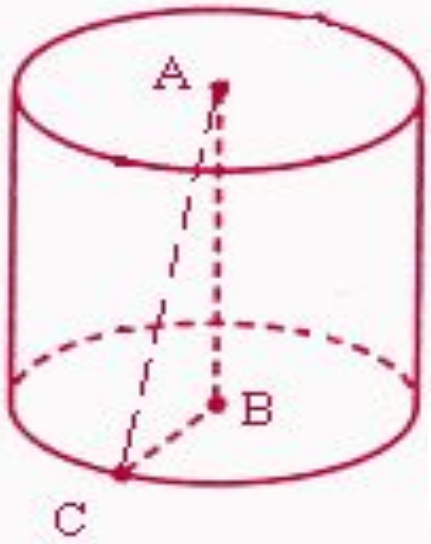

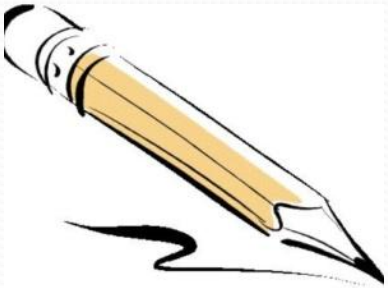

Висота циліндра АВ=6 см, радіус основи СВ=8 см.

Знайдіть довжину відрізка АС.

Дано: циліндр, АВ=6см – висота, СВ=8см, радіус основи.

Знайти: АС -?.

Розв'язання.

З $\triangle ABC$ ($\angle B=90^0$) за т. Піфагора

$$AC = \sqrt{AB^2 + BC^2} = \sqrt{6^2 + 8^2} = \sqrt{36 + 64} = \sqrt{100} = 10(см)$$

Відповідь: 10 см.

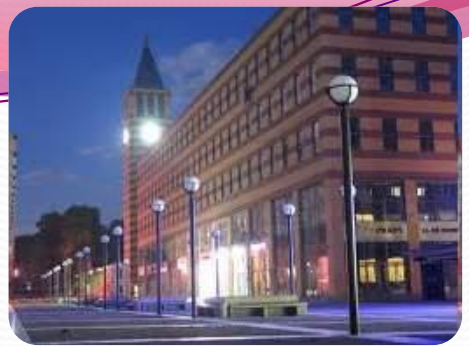

1 група.

Розробка буклету: «Тіла обертання в нашому житті»

2 група.

Розробка буклету “Мандрівка містами України”

- наявність тіл обертання в архітектурі та ландшафтах міст та сіл України

Бажаю Вам успіху!!!

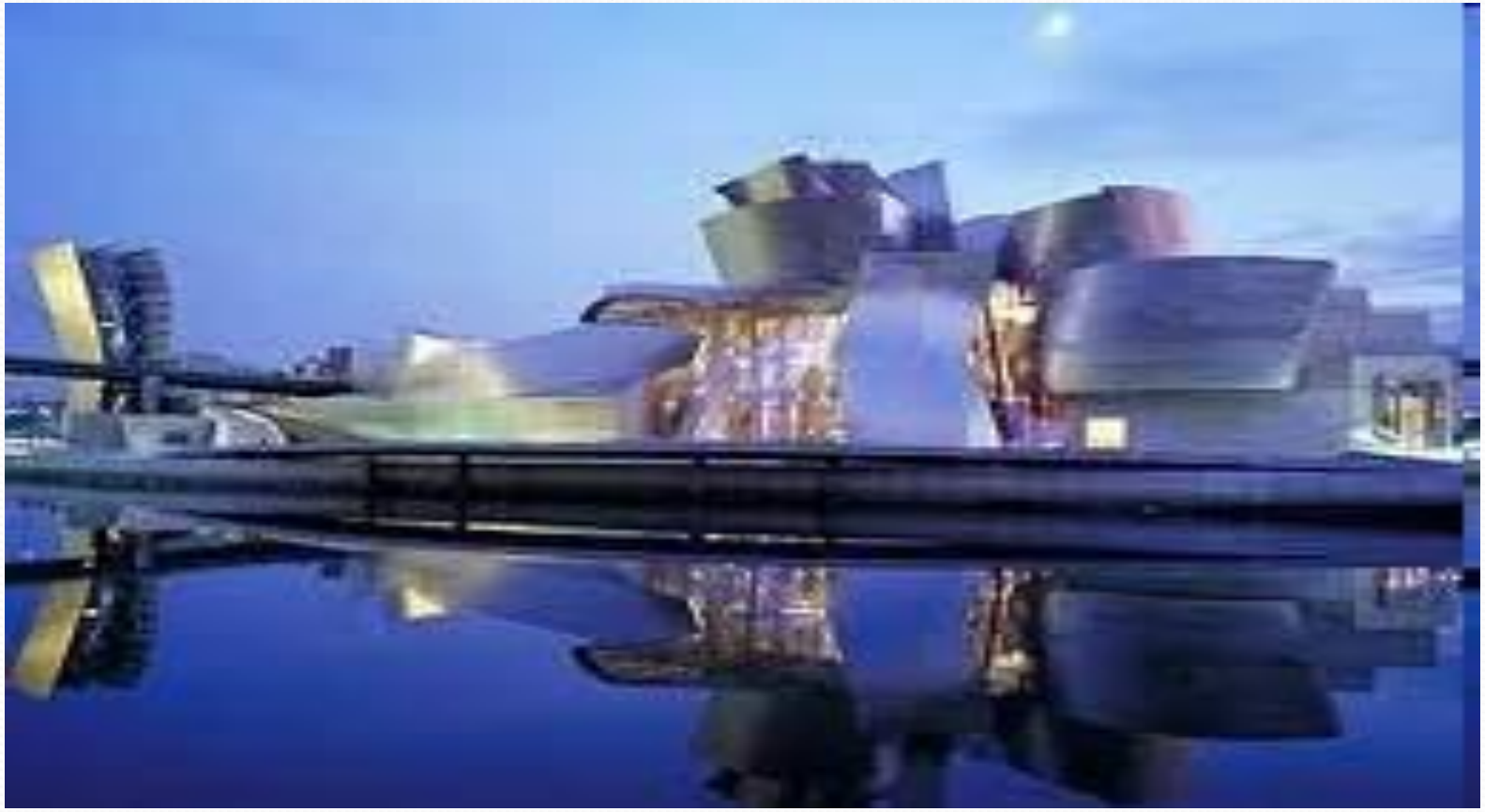