географические координаты

Кугут Ирина Анатольевна, учитель географии 1 категории
МОУ СОШ №32 «Эврика-развитие»
Г. Волжского Волгограской области

Географические координаты

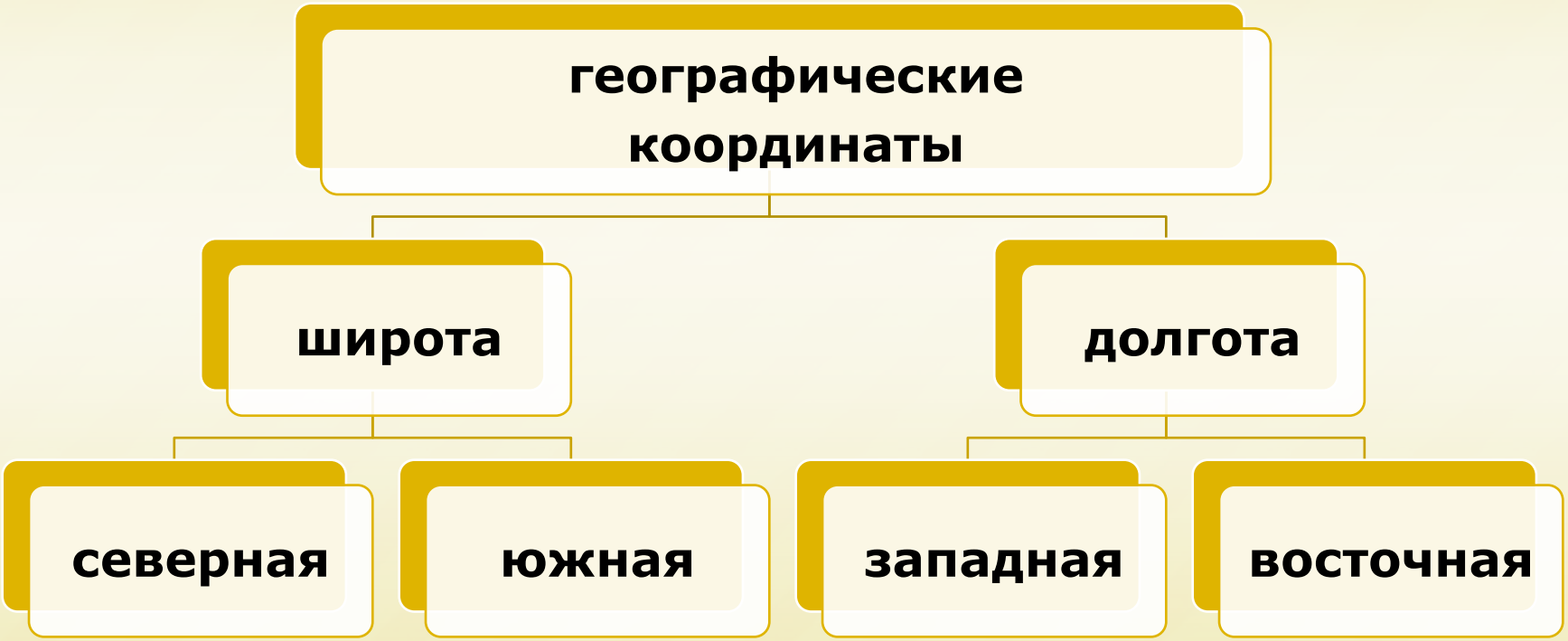

Географическая широта

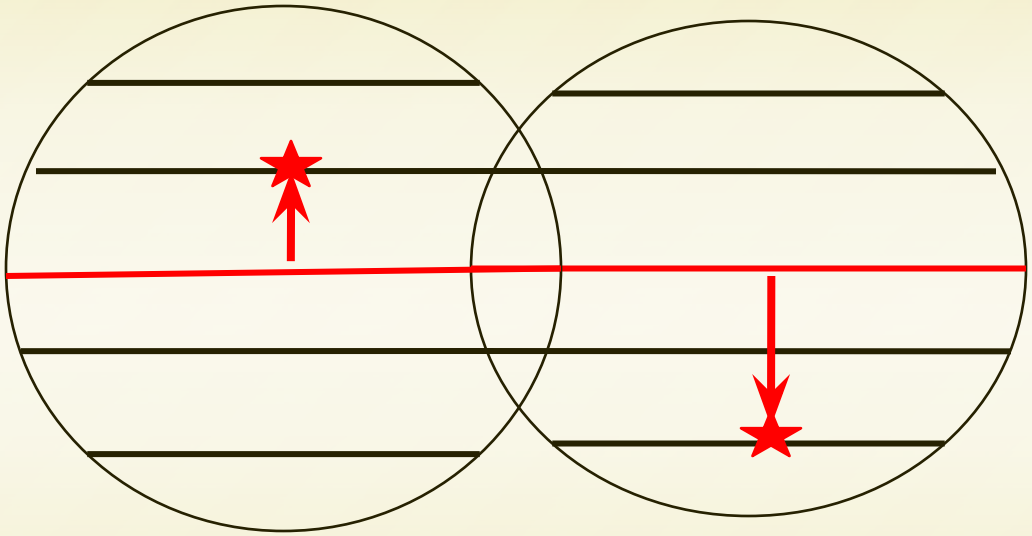

- **величина дуги меридиана от экватора к северу или к югу до заданной точки (*или параллель, на которой расположен географический объект*)**

Географическая широта

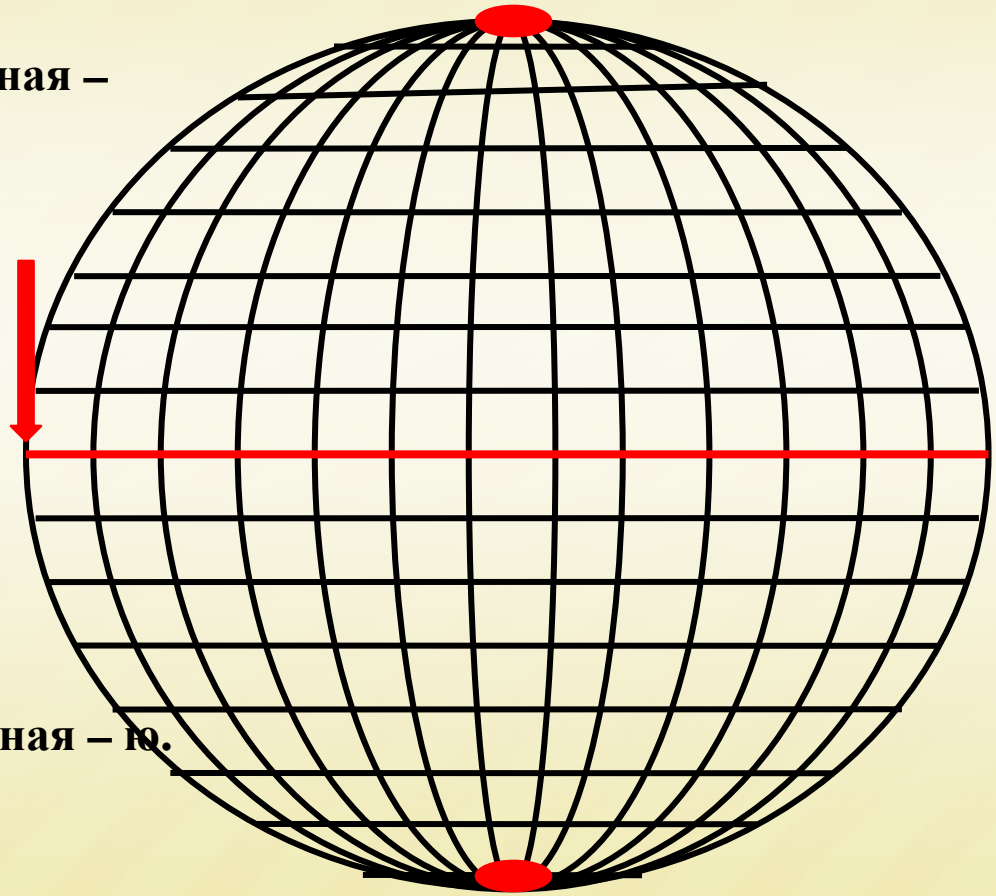

- Широта бывает

Определение географической широты:

1. Найти объект на карте.

2. Определить в каком он полушарии? (Такая и будет широта: северная или южная)

3. Определить, на какой параллели расположен объект? (такова его и широта)

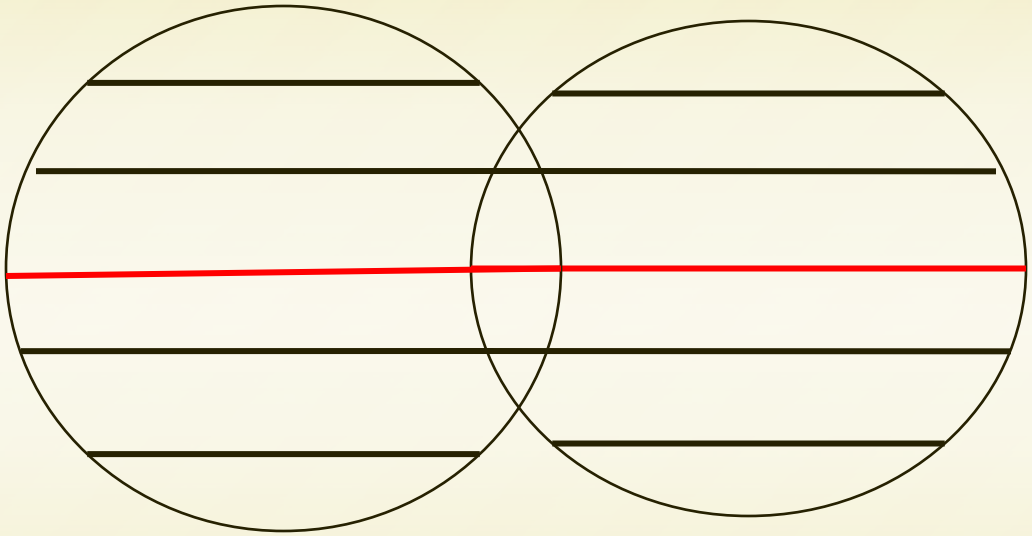

Если точка расположена на параллели

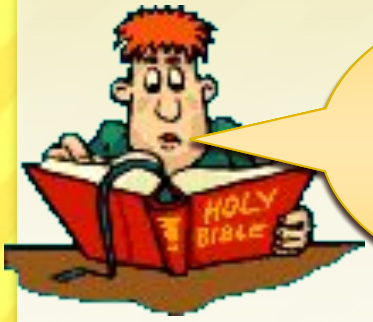

Ответ: 10° с.ш.

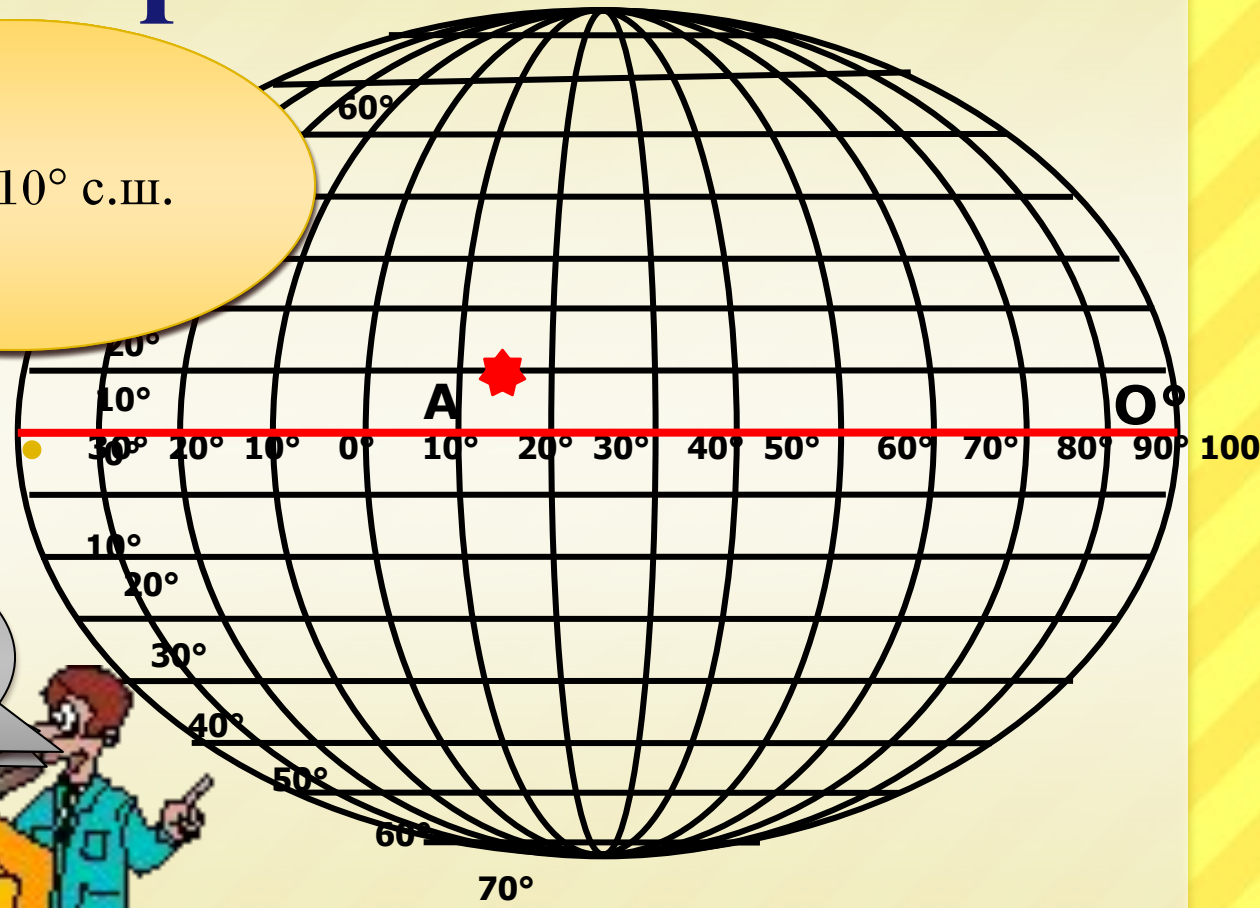

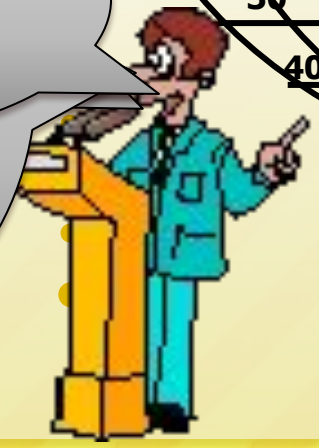

Вопрос: Какую координату имеет точка А?

градусах, где расположена точка А?

Если точка расположена между параллелями

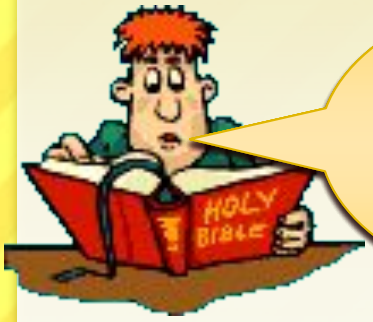

Ответ: А вот, посмотрите.

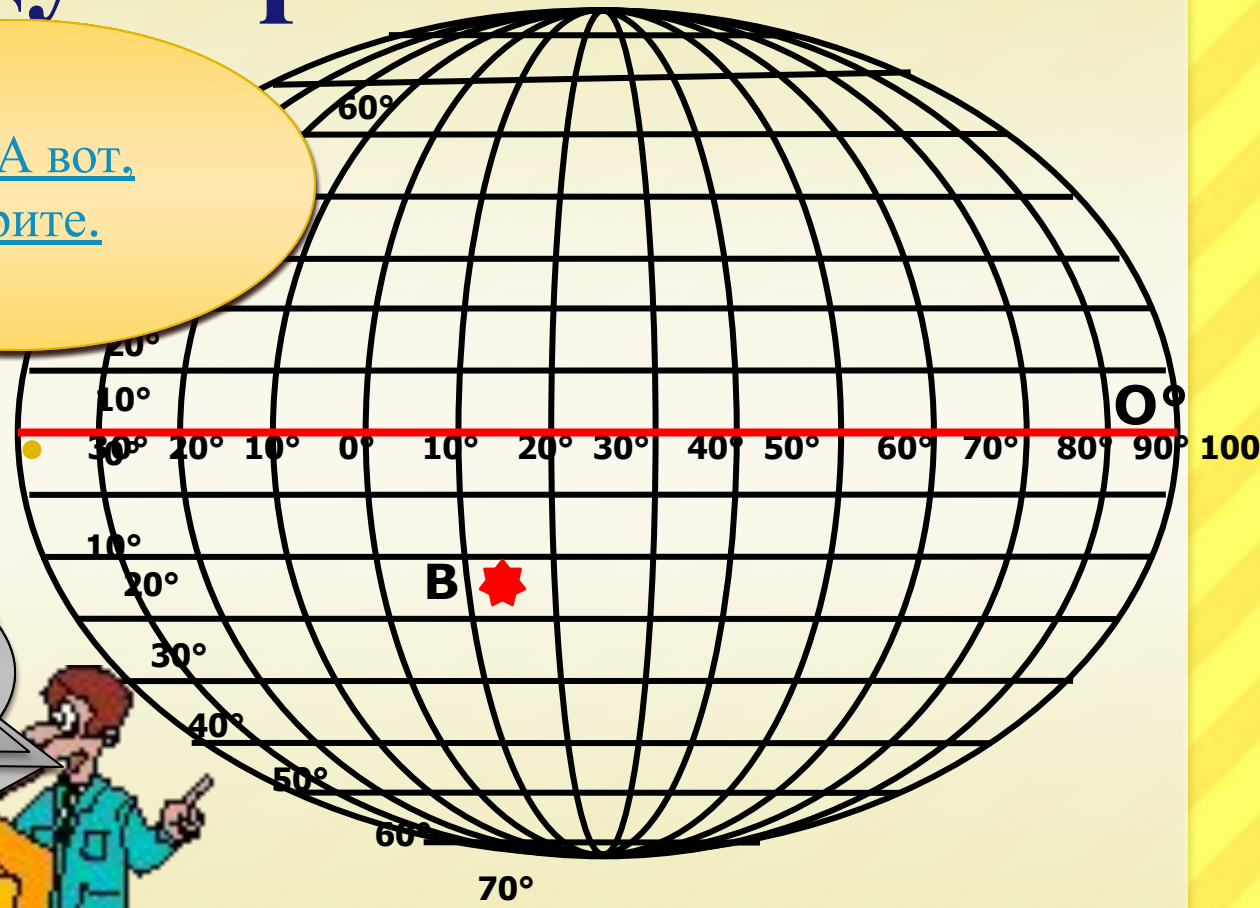

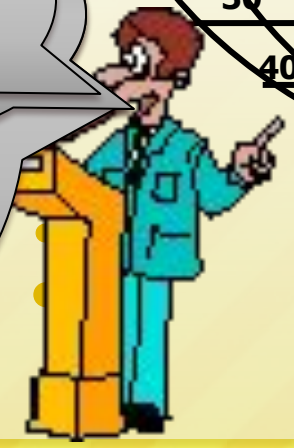

Вопрос: Как ты это определил?

градусах, где расположена точка B?

Если точка расположена между меридианами

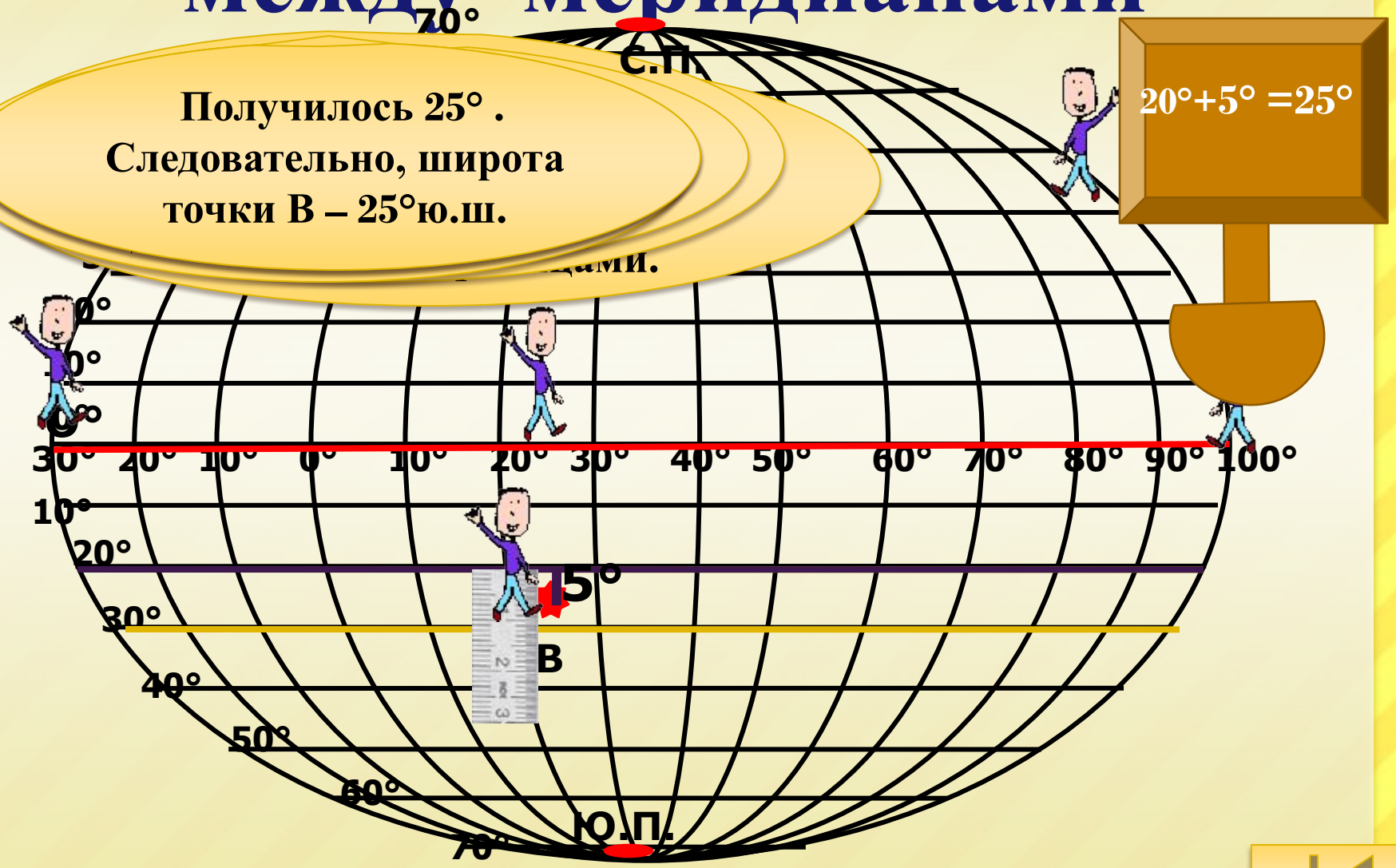

Получилось 25° .
Следовательно, широта точки В – 25°ю.ш.

Заполните таблицу

Географический объект	Широта
Г. Москва	?
Г. Волгоград	?
Влк. Котопахи	?
Влк. Килиманджаро	?

Проверить ответ

Заполните таблицу

Географический объект	Широта
Г. Москва	55°с. ш.
Г. Волгоград	48°с. ш.
Влк. Котопахи	1°ю. ш.
Влк. Килиманджаро	3°ю. ш.

Географическая долгота

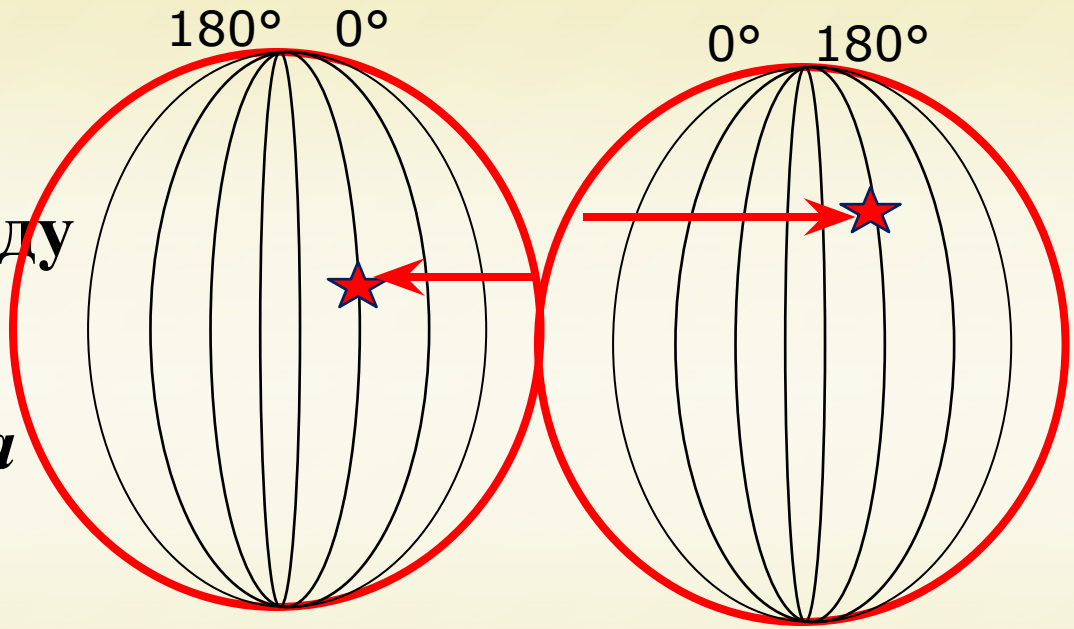

- **величина дуги параллели от нулевого меридиана к западу или к востоку до заданной точки (*или меридиан, на которой расположен географический объект*)**

Географическая долгота

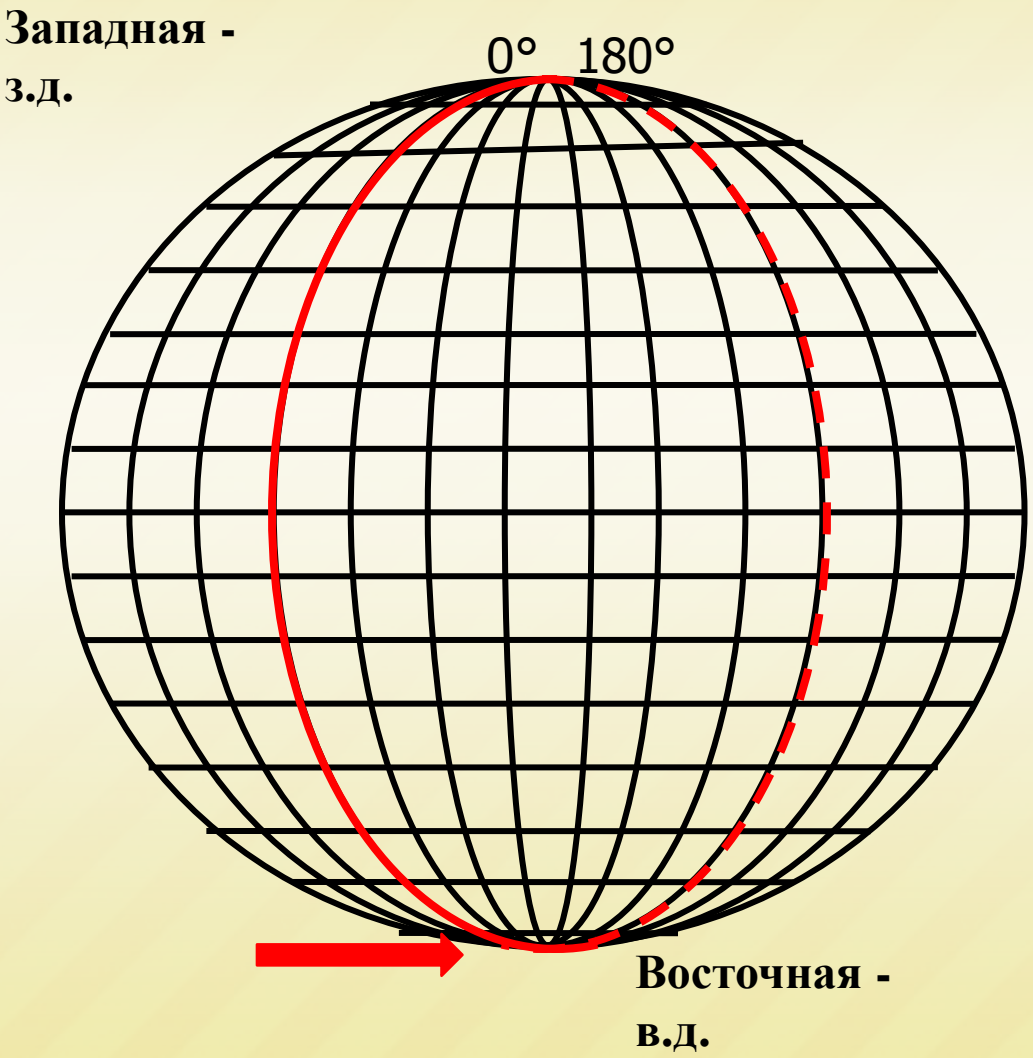

- Долгота бывает:

Определение географической долготы:

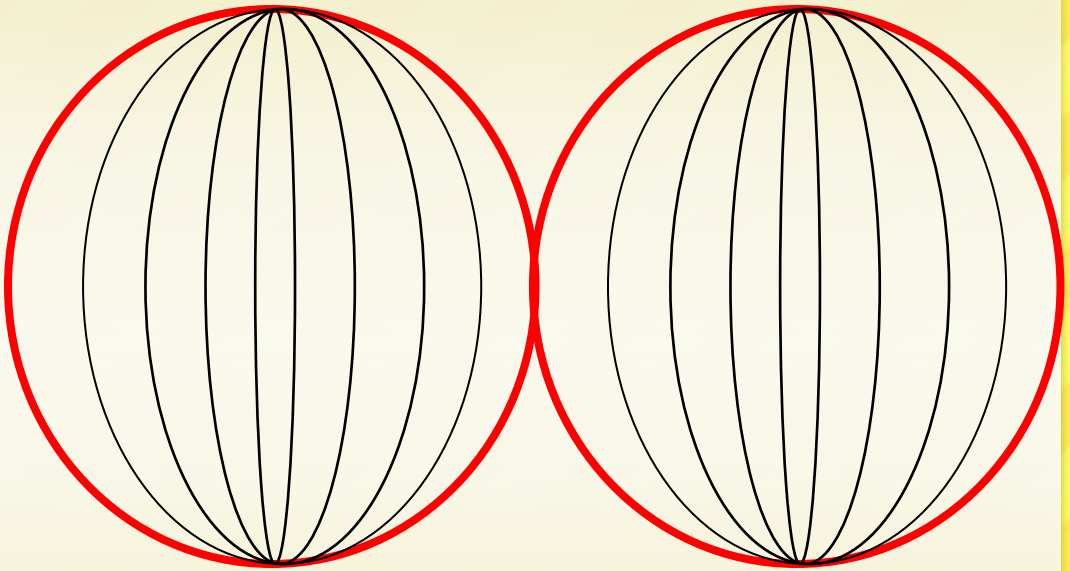

1. Найти географический объект на карте.

2. Определить, в каком полушарии расположен объект. (Это определит западную или восточную долготу).

3. Найти меридиан, который проходит через объект. (Это и будет долгота)

Если точка расположена на меридиане

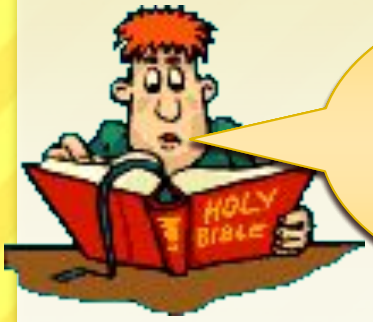

Ответ: 20° в.д.

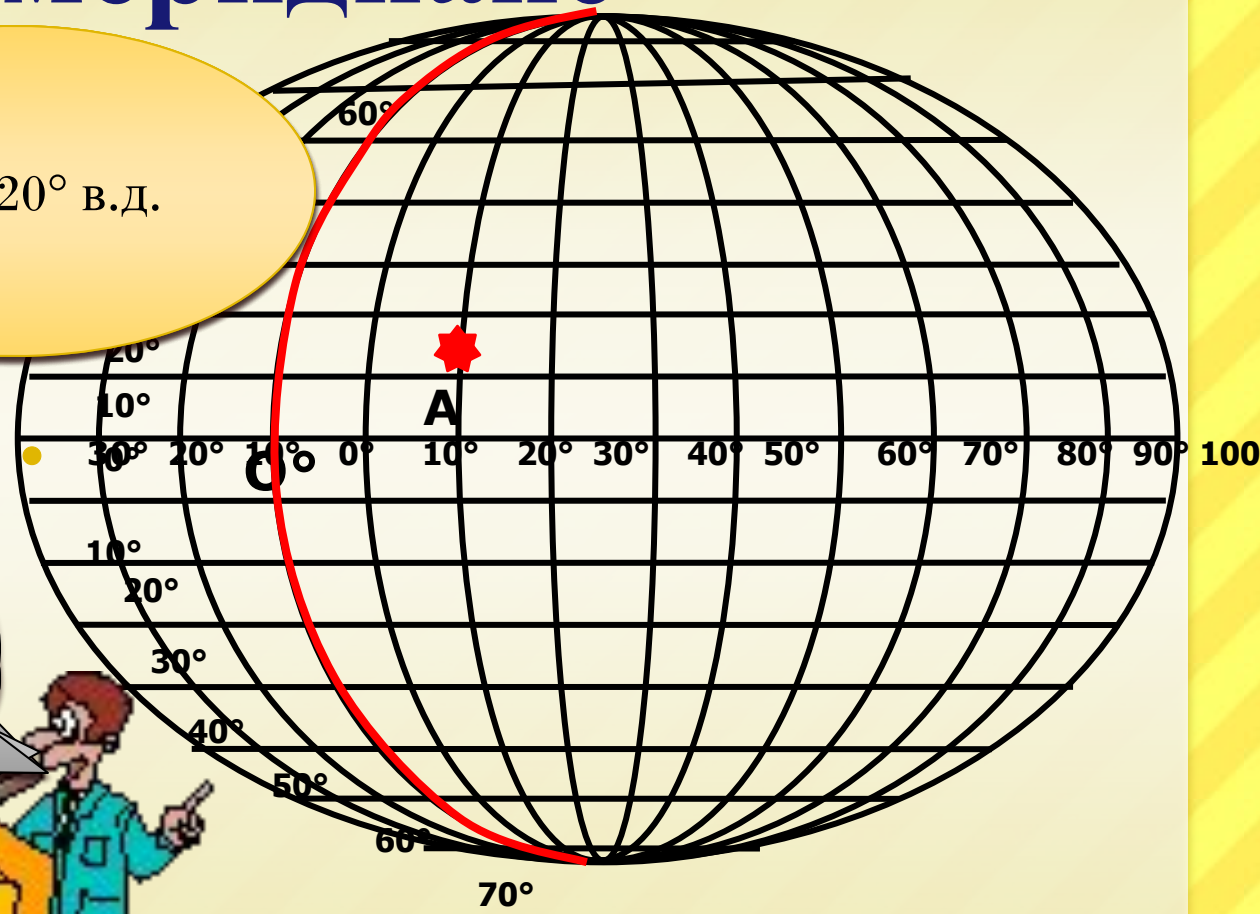

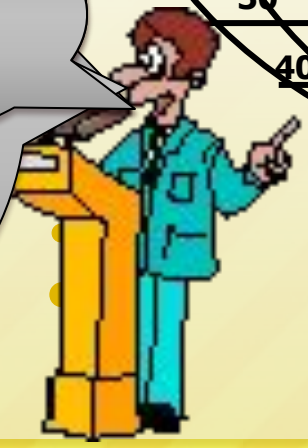

Вопрос: Какую координату имеет точка А?

градусах, где расположена точка А?

Если точка расположена между меридианами

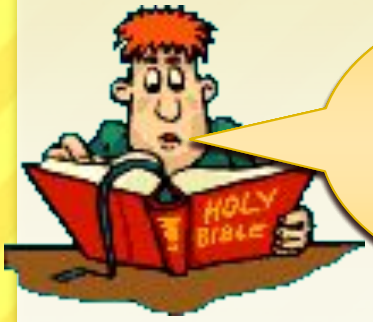

Ответ: А вот, посмотрите.

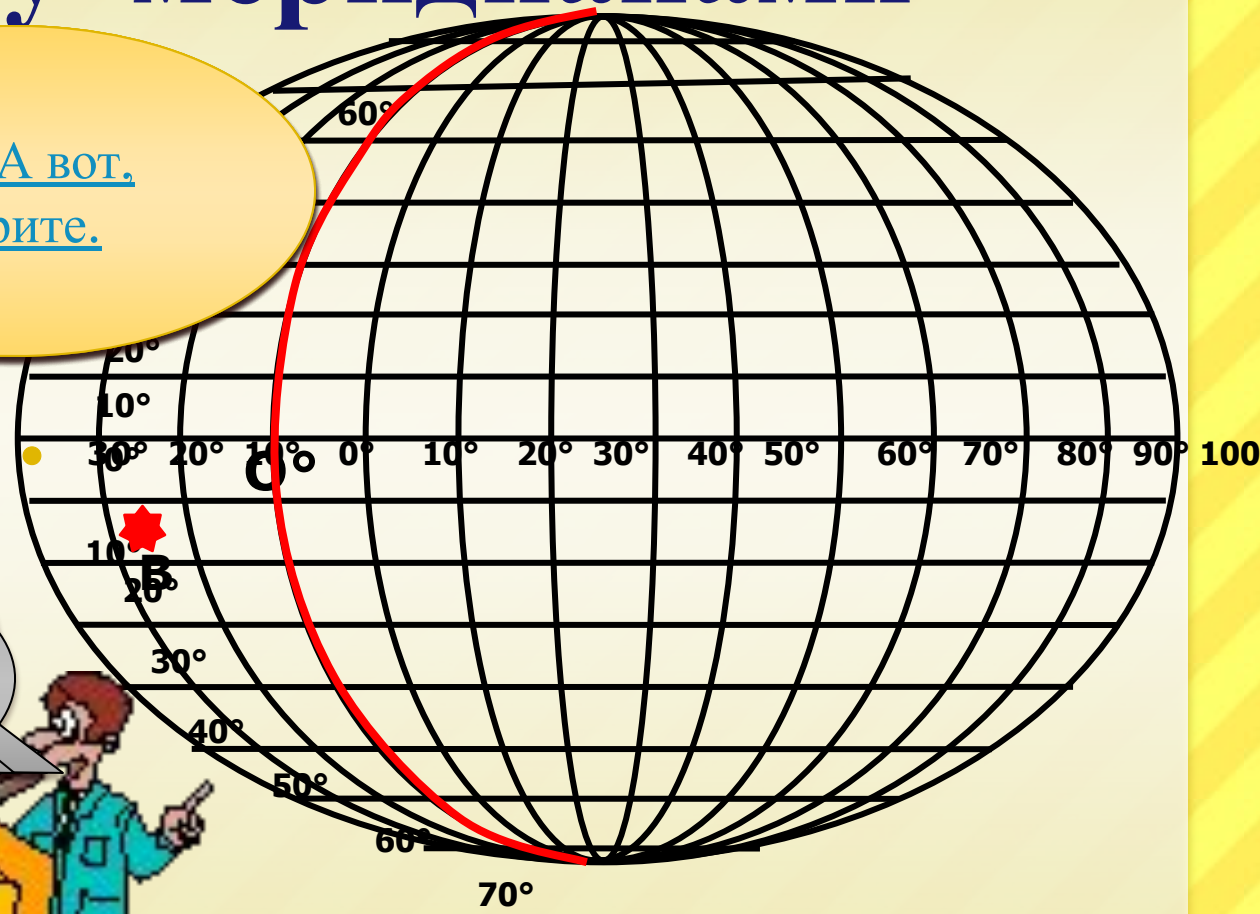

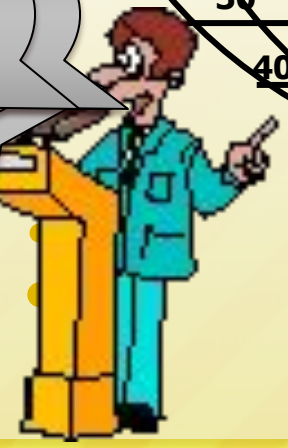

Вопрос: Как ты это определил?

градусах, где расположена точка В?

Если точка расположена между меридианами

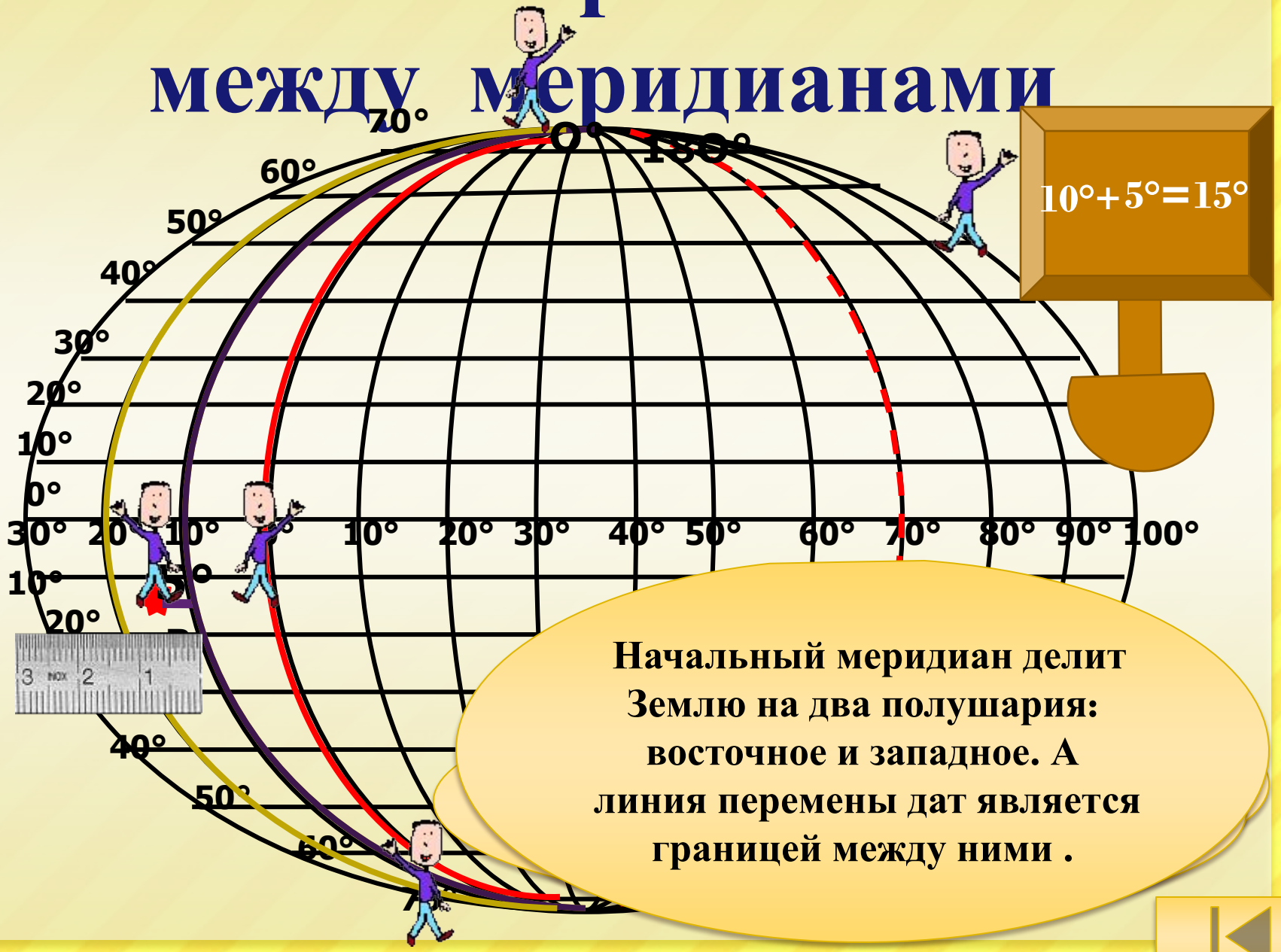

Начальный меридиан делит Землю на два полушария: восточное и западное. А линия перемены дат является границей между ними .

Заполните таблицу

Географический объект	Долгота
Г. Москва	?
Г. Волгоград	?
Влк. Котопахи	?
Влк. Килиманджаро	?

Проверить ответ

Заполните таблицу

Географический объект	Долгота
Г. Москва	37°в. д.
Г. Волгоград	44°в. д.
Влк. Котопахи	78°з. д.
Влк. Килиманджаро	37°в. д.

Географические координаты объектов

Географические объекты	Географические координаты	
	Широта	**Долгота**
Г. Москва	55°с. ш.	37°в. д.
Г. Волгоград	48°с. ш.	44°в. д.
Влк. Котопахи	1°ю. ш.	78°з. д.
Влк. Килиманджаро	3°ю. ш.	37°в. д.

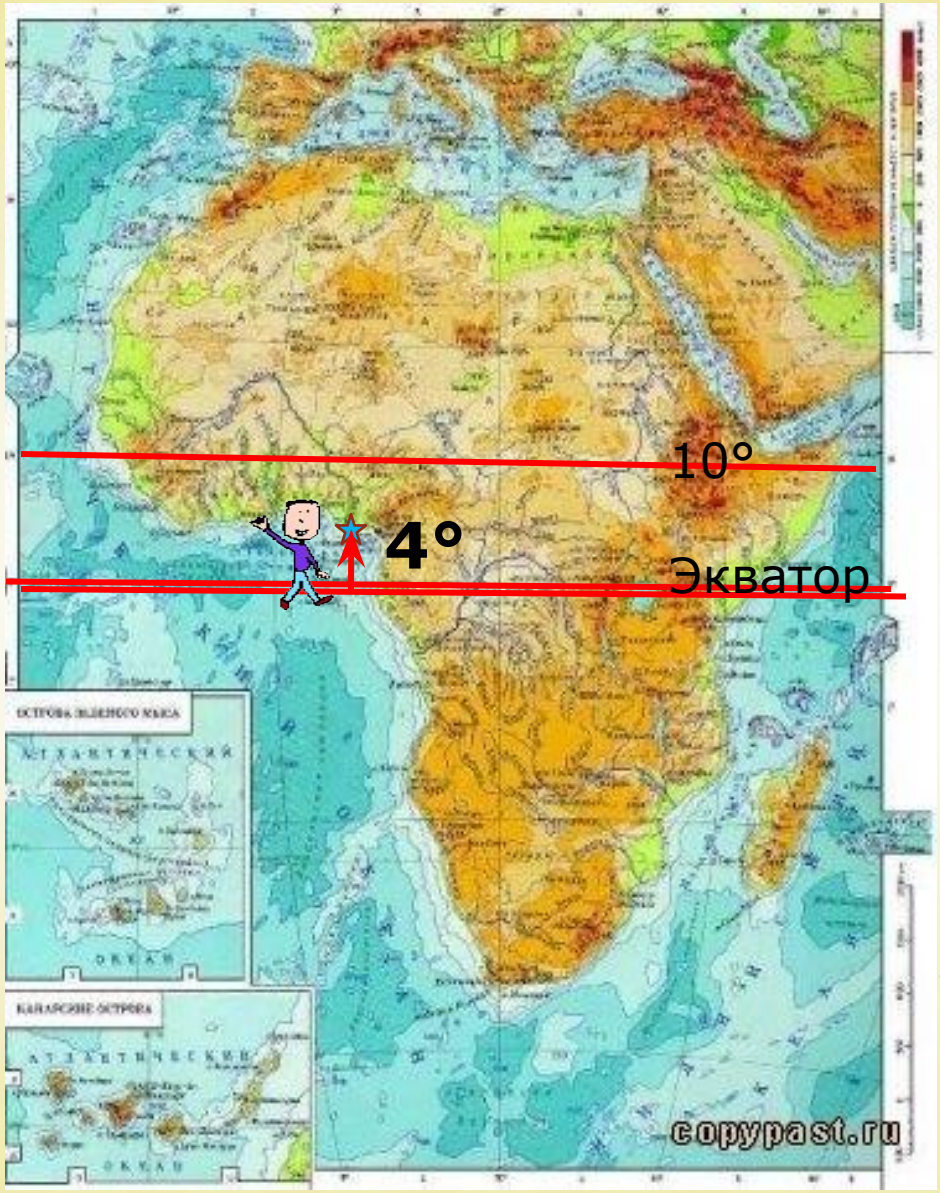

Что необходимо сделать, чтобы определить координаты

Найти координаты устья реки Нигер

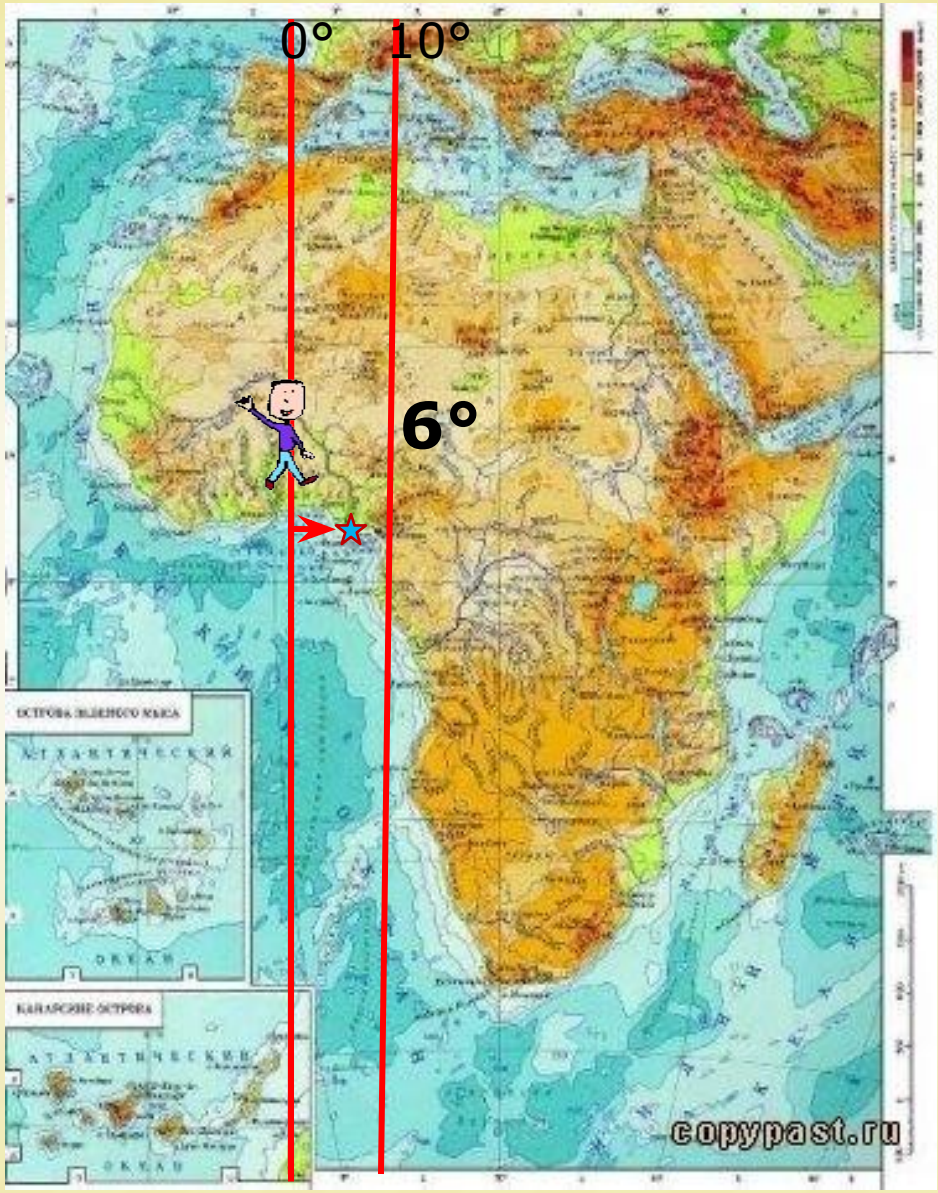

Широта

1. Расположено к северу от экватора, следовательно – с.ш.

2. Расположено между параллелями 0° и 10°

3. Расположено на параллели 4°

4. Следовательно координата устья реки Нигер – 4° с.ш.

Далее

Найти координаты устья реки Нигер

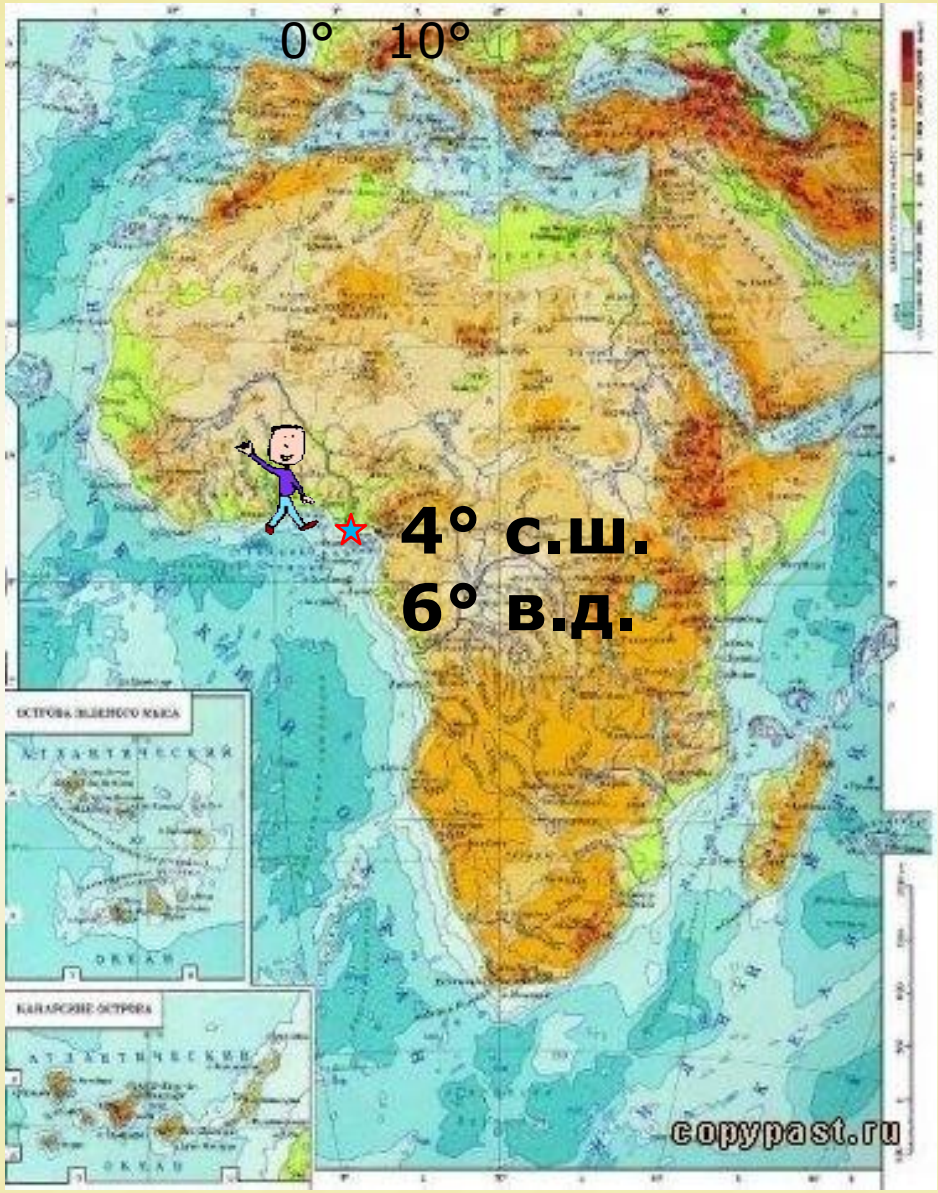

Долгота

1. Расположено к востоку от нулевого меридиана, следовательно – в.д.
2. Расположено между меридианами 0° и 10°
3. Расположено на меридиане 6°
4. Следовательно координата устья реки Нигер – 6° в.д.

Далее

Координаты устья реки Нигер

Заполните таблицу

Географический объект	Широта	Долгота
Г. Сидней	?	?
Г. Аконкагуа	?	?
Г. Мак-Кинли	?	?
Г. Санкт-Петербург	?	?

Проверить ответ

Заполните таблицу

Географический объект	Широта	Долгота
Г. Сидней	33°ю. ш.	151°в. д.
Г. Аконкагуа	32°ю. ш.	70°з. д.
Г. Мак-Кинли	63°с. ш.	151°з. д.
Г. Санкт-Петербург	59°с. ш.	30° в. д.

Нахождение по координатам

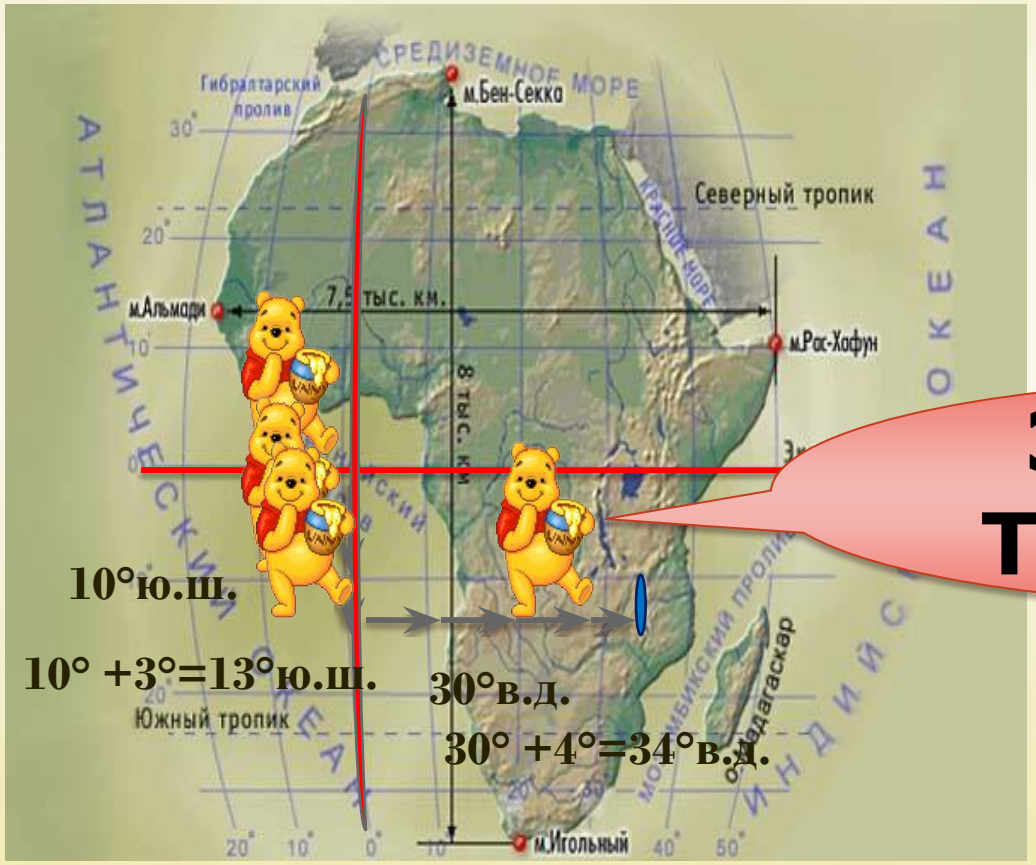

13°ю.ш. 34°в.д.

- Находим широту
- Находим долготу

Это озеро Танганьика

Правила

Найти широту

Далее

Найти долготу

Далее

Найти координаты

Заполните таблицу

Широта	Долгота	Географический объект
4°с. ш.	9°в. д.	Вулкан ?
38°с. ш.	77°з. д.	Город ?
40°с. ш.	14°в. д.	Вулкан ?
22°ю. ш.	43°з. д.	Город ?

Проверить ответ

Заполните таблицу

Широта	Долгота	Географический объект
4°с. ш.	9°в. д.	Вкл. Камерун
38°с. ш.	77°з. д.	Г. Вашингтон
40°с. ш.	14°в. д.	Влк. Везувий
22°ю. ш.	43°з. д.	Г. Рио-де-Жанейро

Протяженность с севера на юг

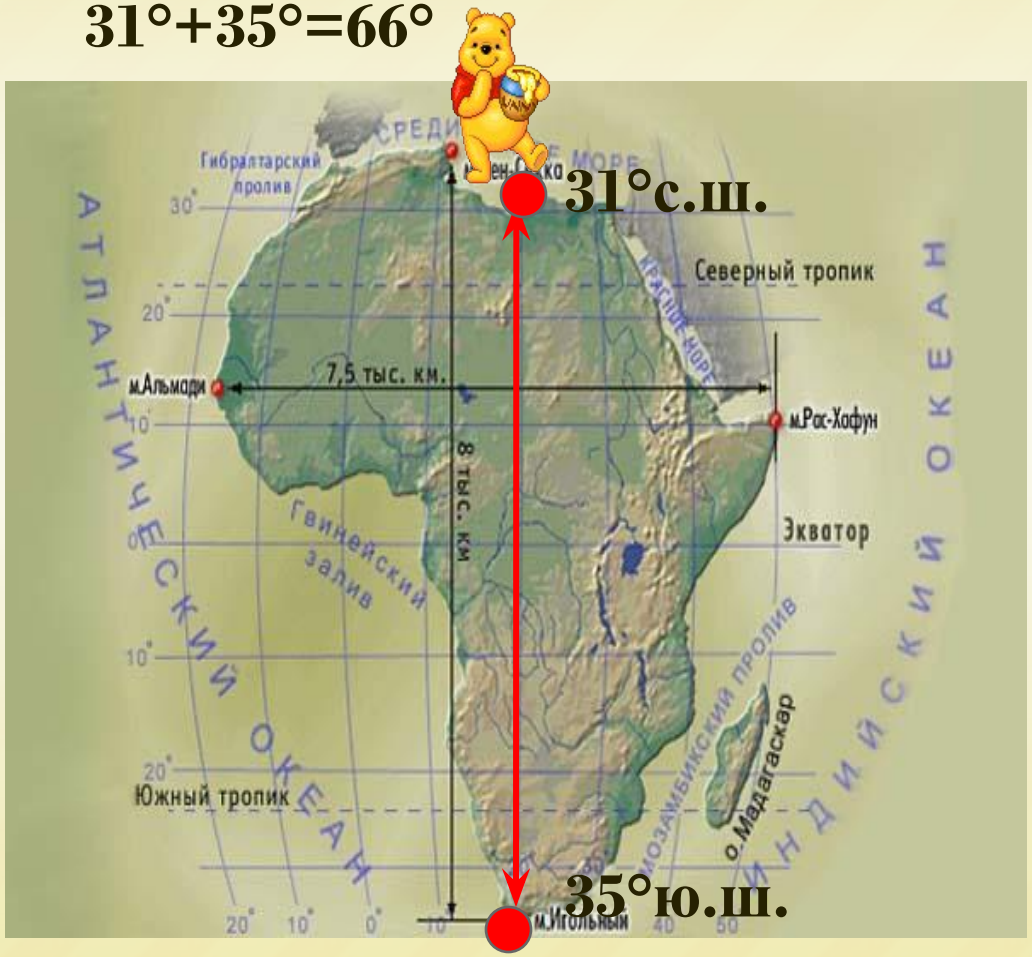

Африка - по меридиану 30° в.д.

31°+35°=66°

- Длина дуги 1° на меридиане – 111,3 км

66° х 111,3=7345,8 км

Протяженность с запада на восток

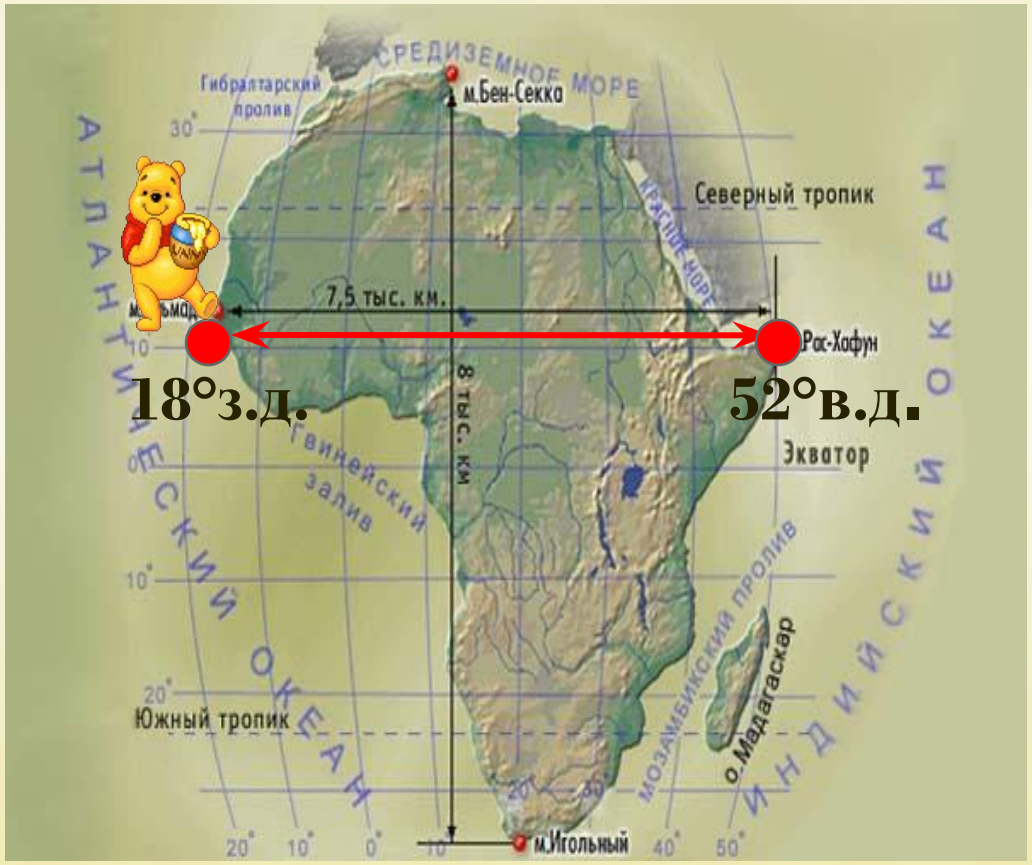

Африка - по параллели 10° с.ш.

18°+52°=70°

- Длина дуги 1° на параллели 10° - 109,6 км

70° х 109,6=7672 км

Источники информации

- http://copypast.ru/uploads/posts/thumbs/1240576338_map2.jpg - Карта Африки
- Карта Африки – электронный учебник 7 класс
- Анимации - http://animashky.ru
- http://www.vogel-mess.ru/upload/iblock/8fe/1-02.jpg - линейка
- http://www.vogel-mess.ru/upload/iblock/177/1-01.jpg - линейка