Урок по теме:
Столбчатые диаграммы
(6 класс)

Данилкина Вера
Михайловна

Цели:

- Познакомить учащихся со столбчатыми и круговыми диаграммами.
- Научить строить столбчатые диаграммы.

Виды диаграмм

- **а) линейные**
- **б) столбчатые**
- **в) круговые**

Мед, съеденный медвежонком за неделю

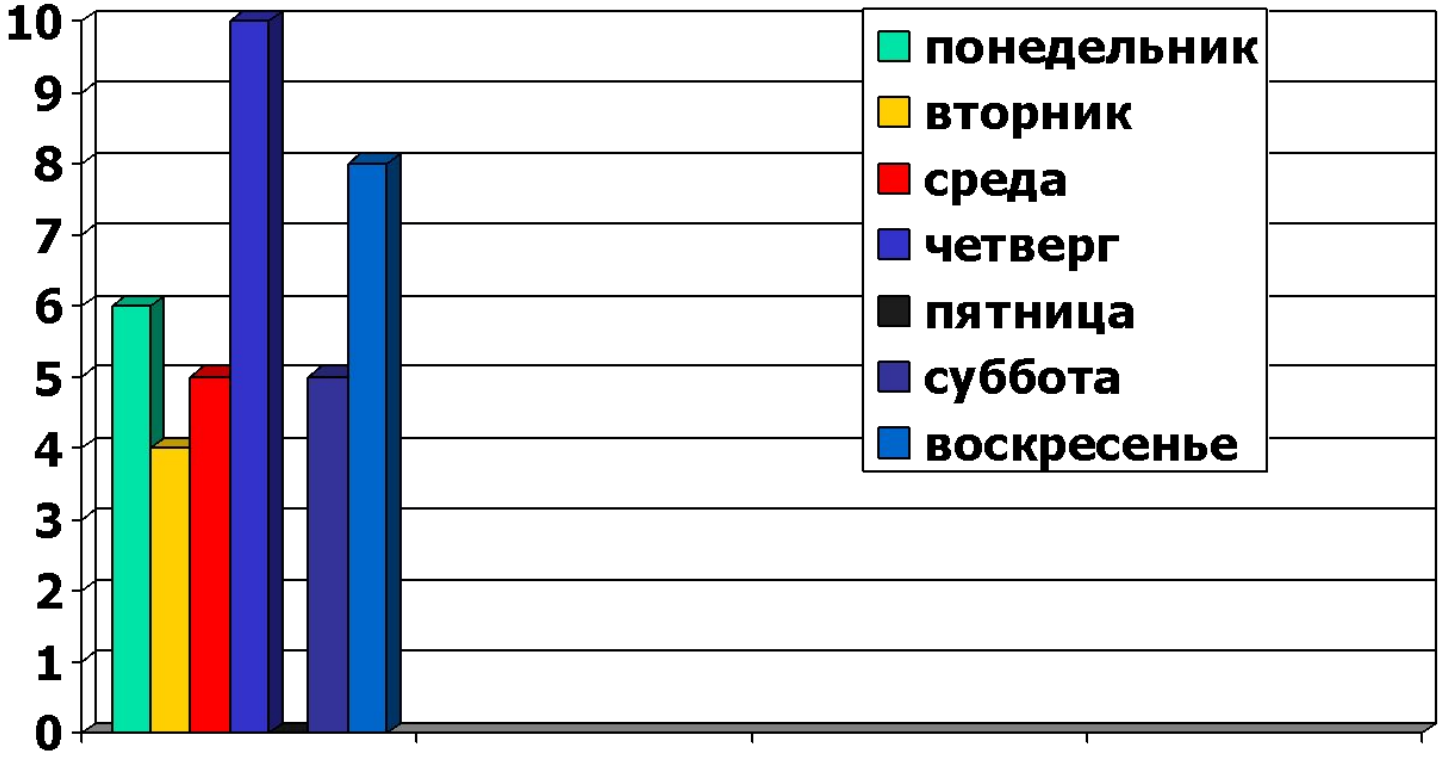

День недели	Понедельник	Вторник	Среда	Четверг	Пятница	Суббота	Воскресенье
Число банок	6	4	5	10	0	5	8

Мед, съеденный медвежонком за неделю

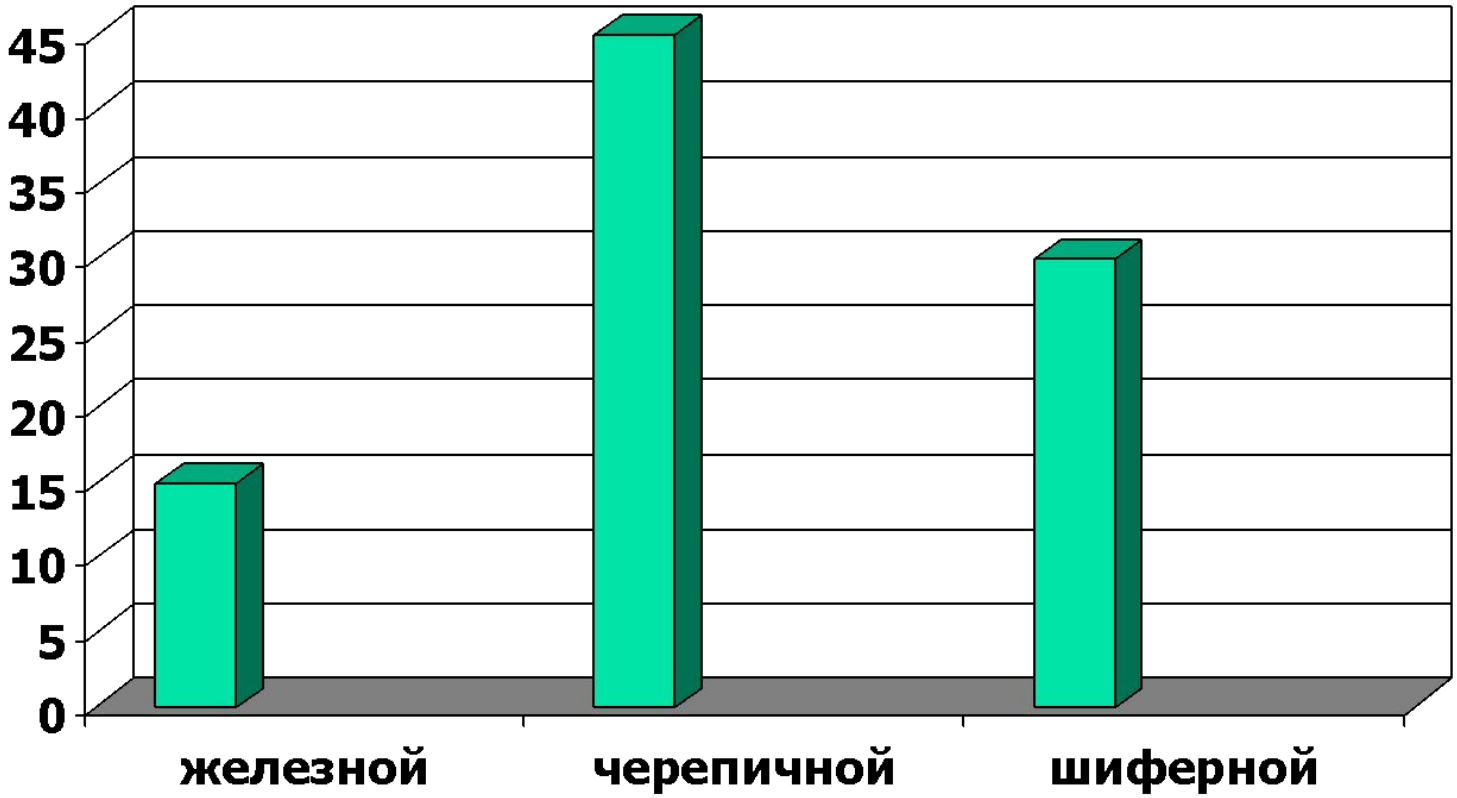

В селе 90 домов. Из них 15 – под железной крышей , 45 – под черепичной и 30 – под шиферной. Постройте столбчатую диаграмму.

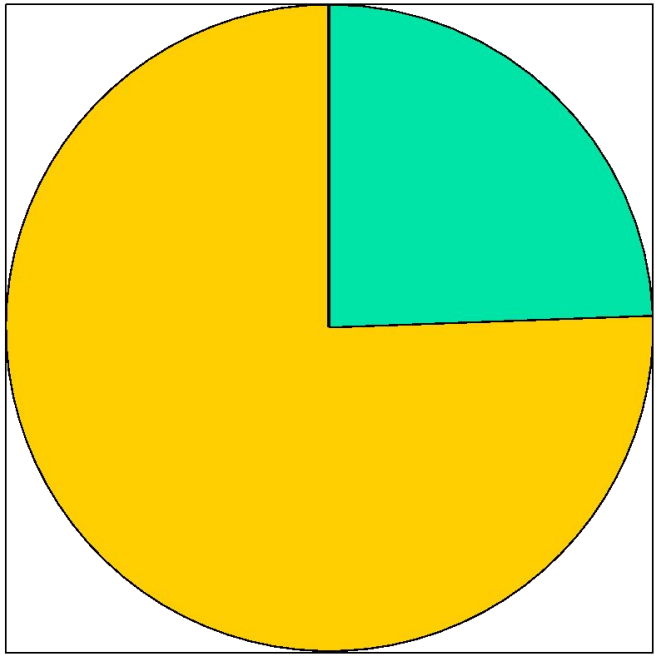

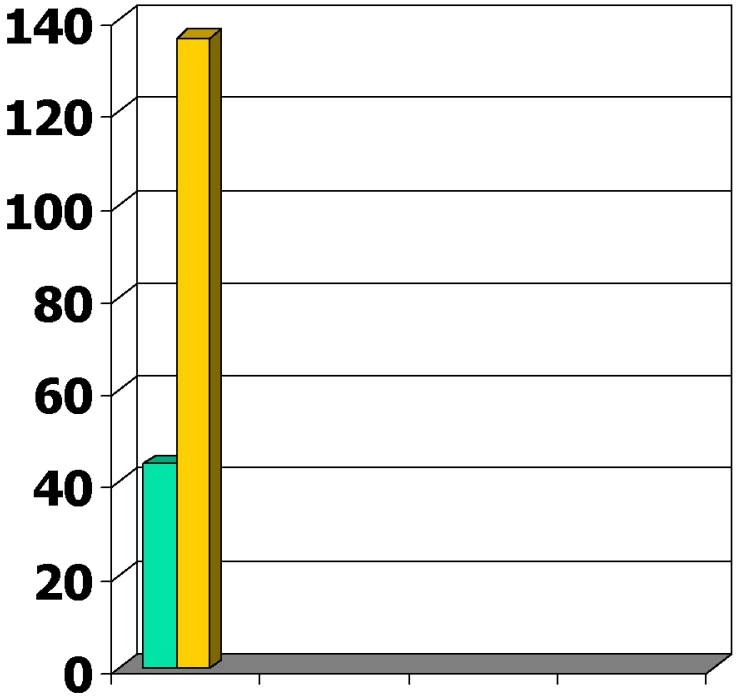

В селе 22 дома двухэтажных, а остальные 68 – одноэтажные. Постройте круговую и столбчатую диаграммы (один дом – 2 мм).

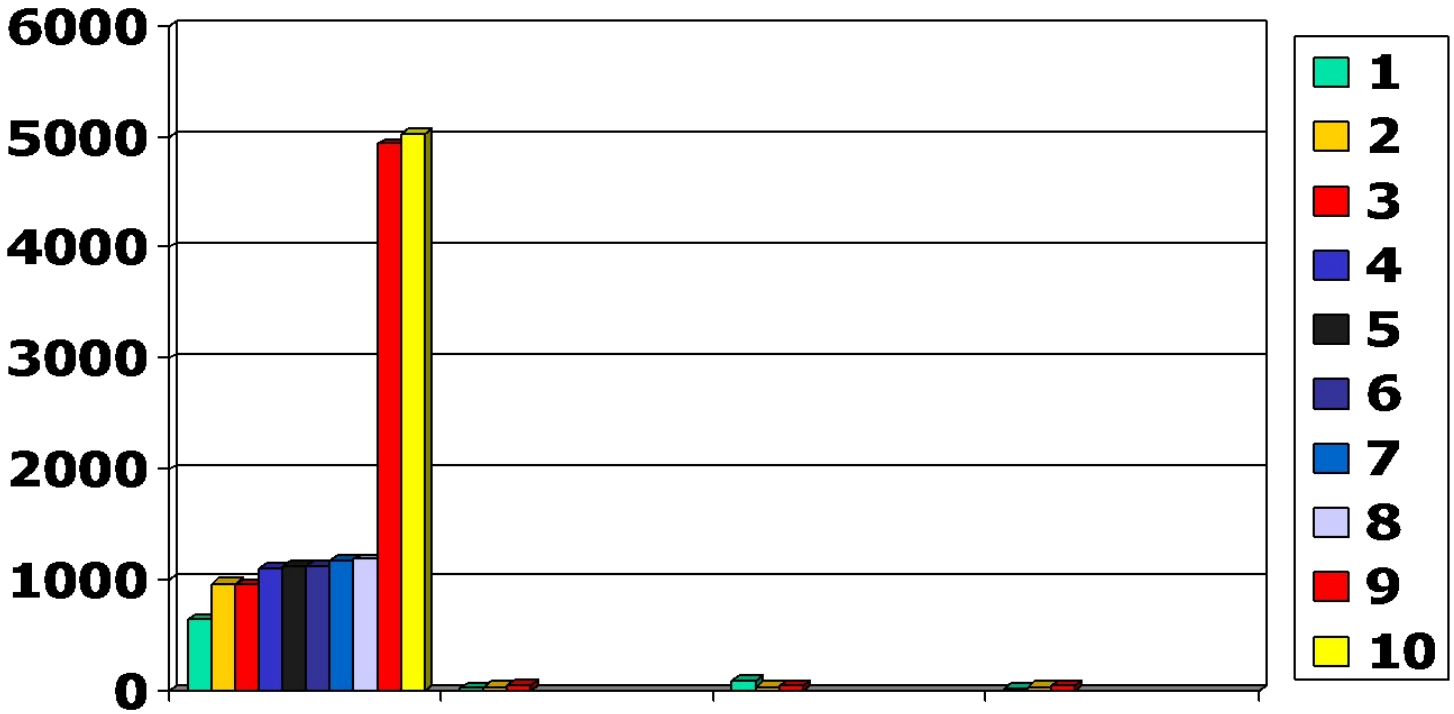

Постройте столбчатую диаграмму, показывающую массы первых десяти космических кораблей серии «Венера».

Названи-е и год выпуска	Венера-1 1961	Венера-2 1965	Венера-3 1965	Венера-4 1967	Венера-5 1969	Венера-6 1969	Венера-7 1970	Венера-8 1972	Венера-9 1975	Венера-10 1975
Масса. кг	643,5	963	960	1106	1130	1130	1180	1184	4936	5033

Постройте столбчатую диаграмму по следующим данным: наибольшая глубина озера Байкал 1620 м, Онежского озера 127 м, озера Иссык-Куль 668 м, Ладожского озера 225 м.

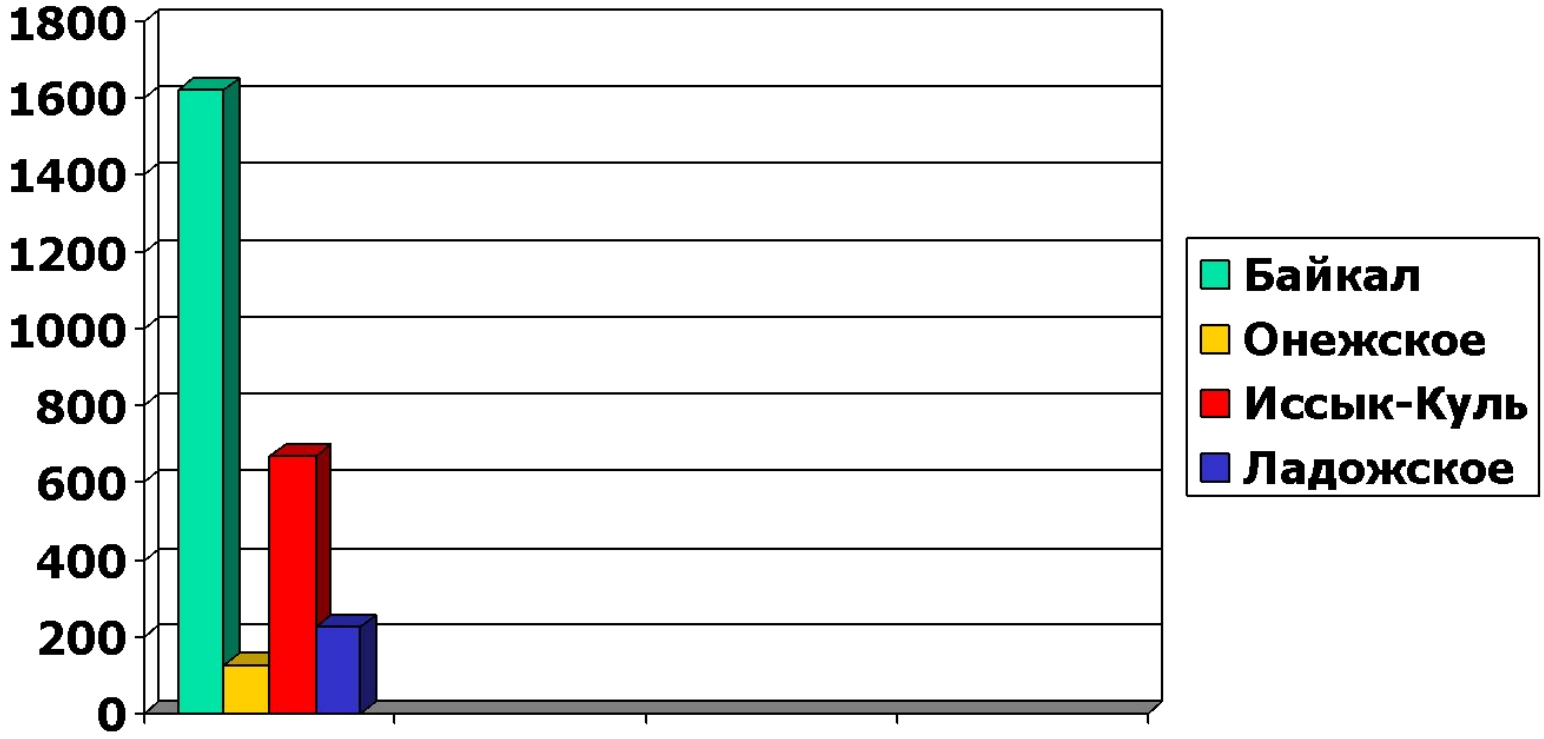

Постройте круговую и столбчатую диаграммы количества девочек и мальчиков в вашем классе.

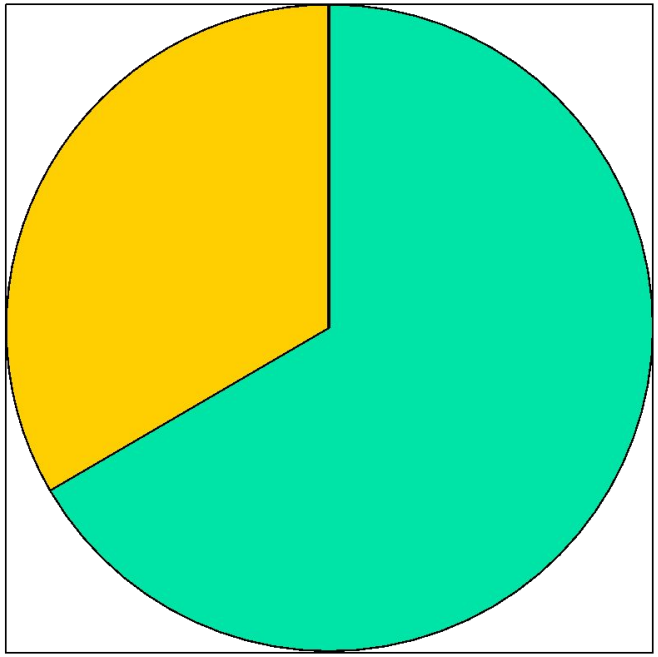

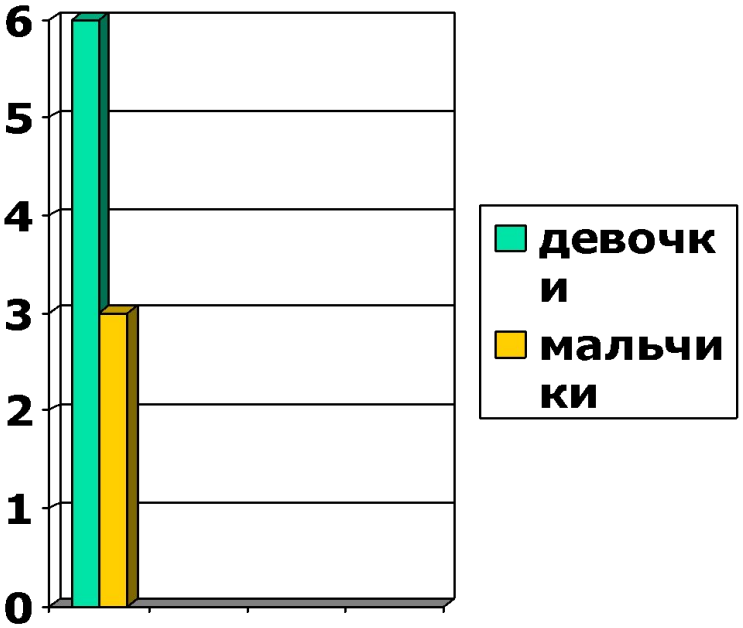