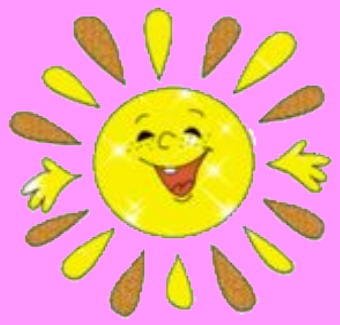

Найди ошибку

Дидактическая игра по геометрии (7 класс)

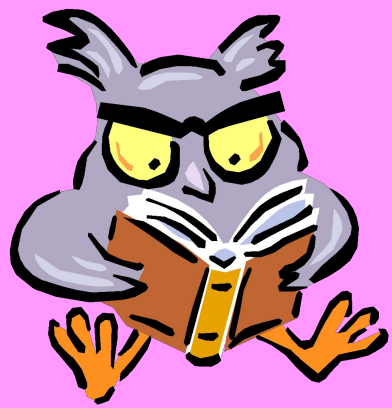

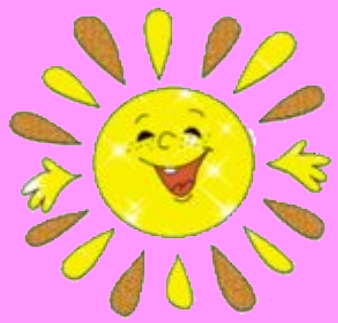

Чтоб увидеть все ошибки,
и задачи в миг решить,
Надо знать определенья
и внимательными быть.
Вспомни признаки и свойства,
теоремы, и тогда
Все коварные задачи
Покорятся вам всегда.

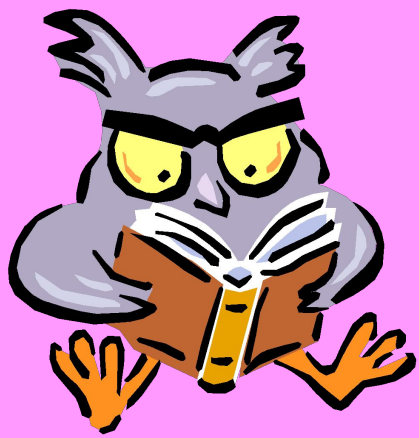

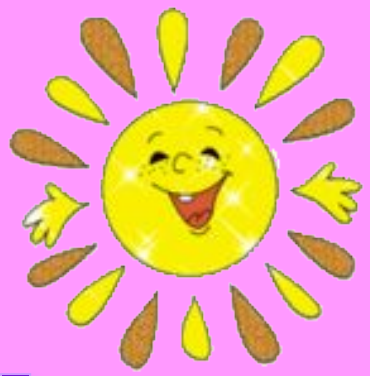

Начальные геометрические сведения

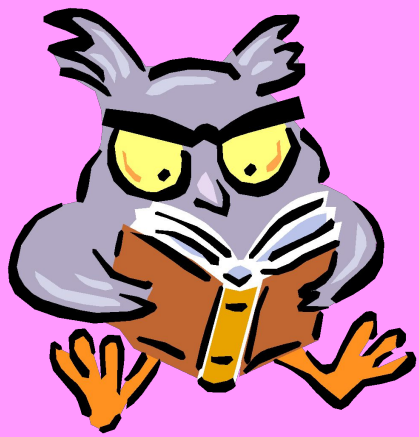

Обозначение точек:

- *а, в, т*

- *Правильный ответ:*
- А, В, М

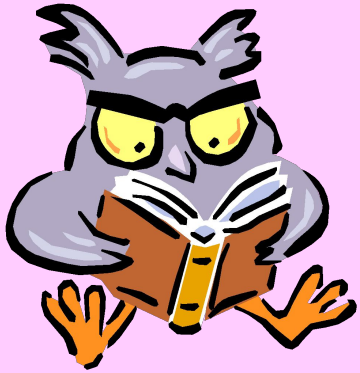

Обозначения прямых :

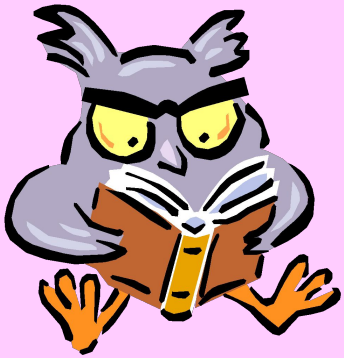

- А, В, К

- *Правильный ответ:*
- *а, в, k*

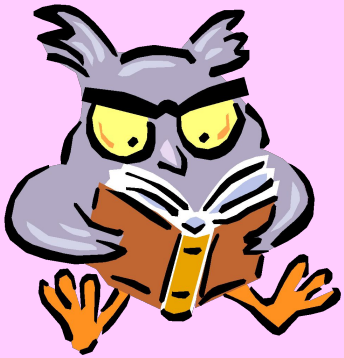

Через любые две точки можно провести две прямые

- *Правильный ответ:*
- *одну*

Две прямые имеют либо две общие точки, либо не имеют общих точек

- ***Правильный ответ:***
- а)

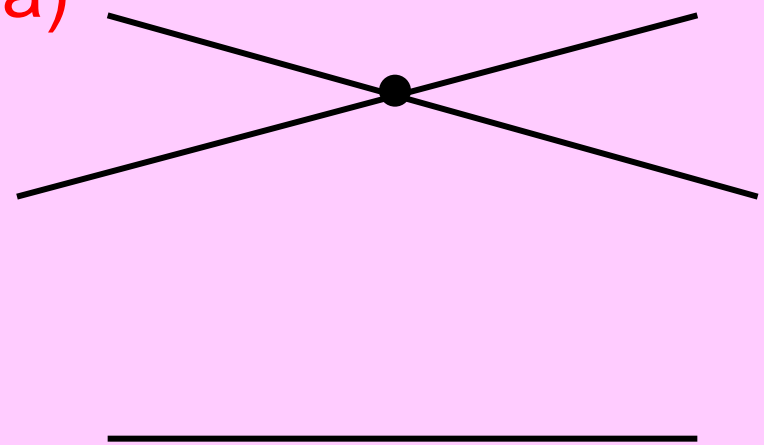

- б)

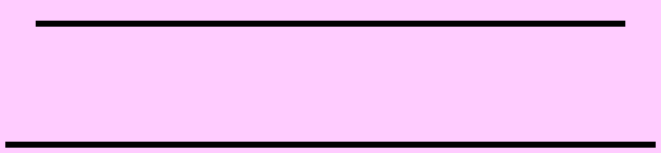

Отрезком называется часть прямой

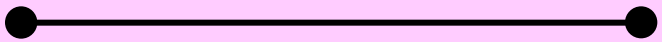

- Отрезок:

- ***Правильный ответ:***
- Отрезком называется часть прямой, ограниченная двумя точками

На рисунке изображён луч

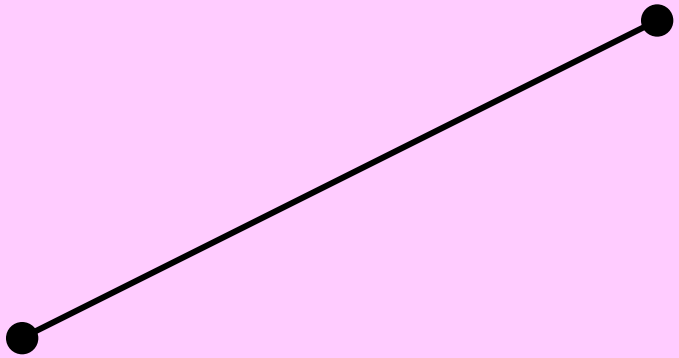

- **Правильный ответ:**

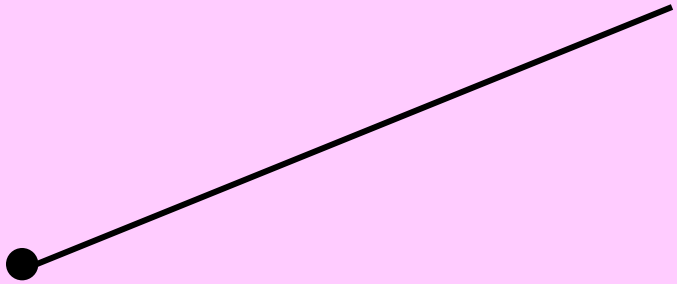

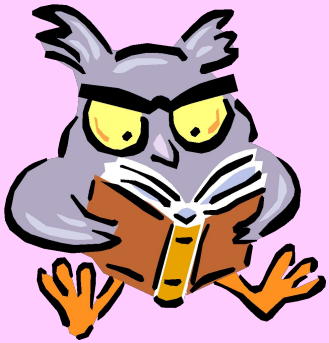

Углом называется геометрическая фигура, состоящая из двух лучей

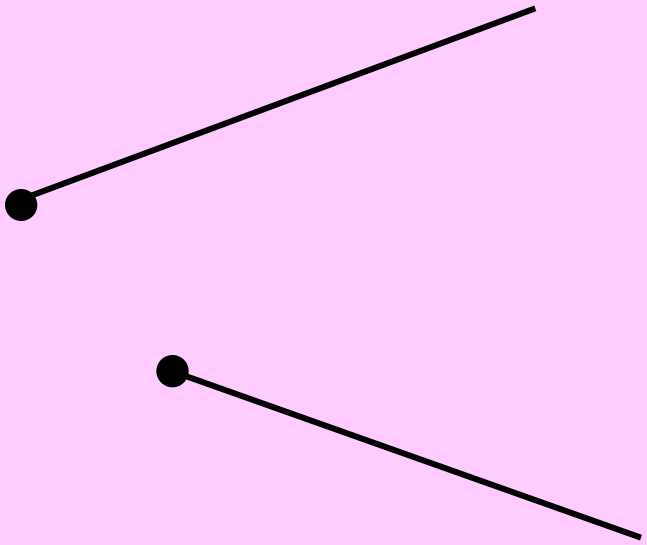

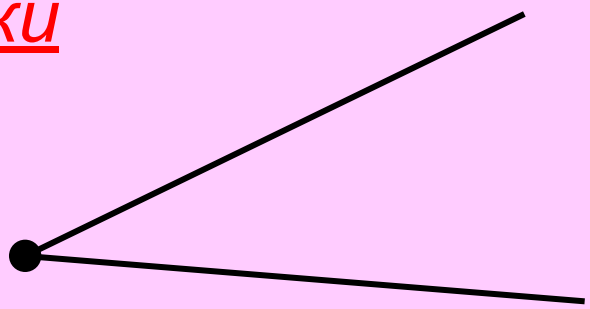

- **Правильный ответ**: *Углом называется геометрическая фигура, состоящая из двух лучей, исходящих из одной точки*

Луч, исходящий из вершины угла, называется биссектрисой угла

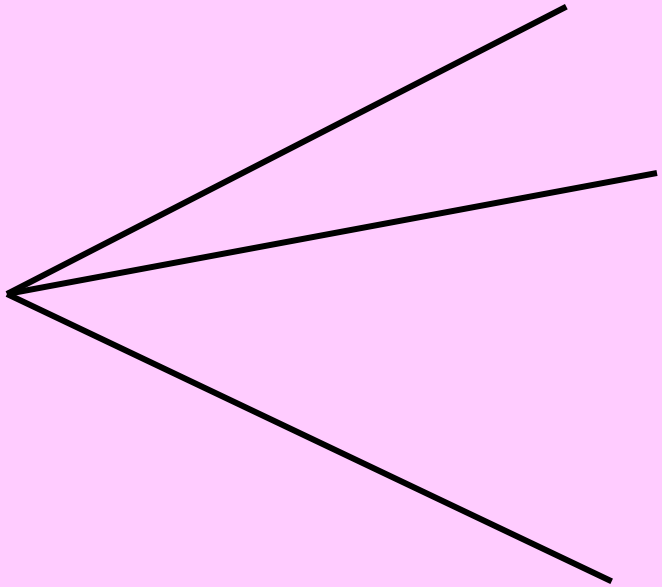

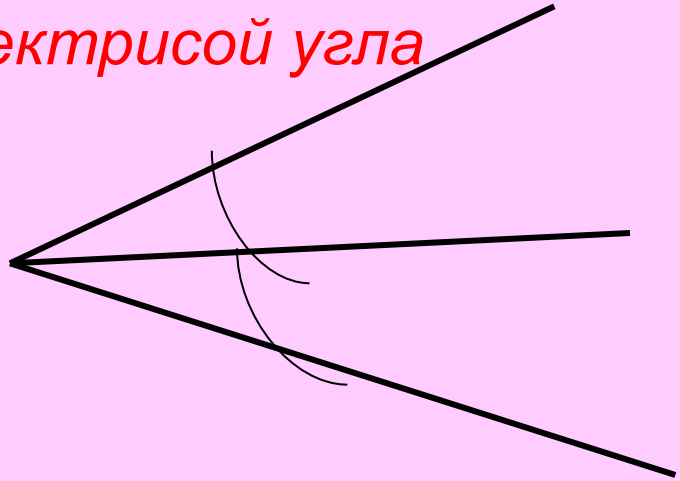

- **Правильный ответ**:
Луч, исходящий из вершины угла, и делящий угол пополам, называется биссектрисой угла

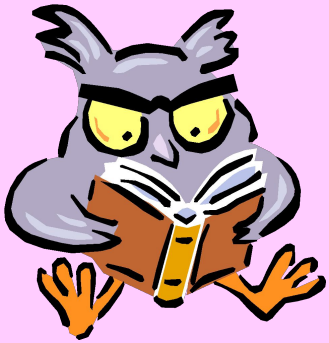

Длина прямой измеряется в миллиметрах, сантиметрах, метрах

25 см

- **Правильный ответ**: ***прямая бесконечна, нельзя найти её длину***

. *Единицы измерения углов: секунда, минута, час*

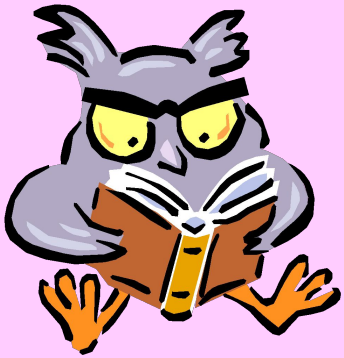

- ***Правильный ответ:***
  секунда, минута, градус
  1″,1‘, 1°

Величина развёрнутого угла равна 100 градусов

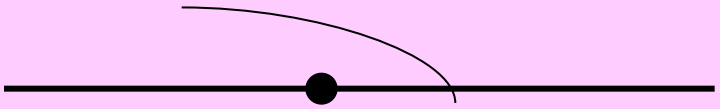

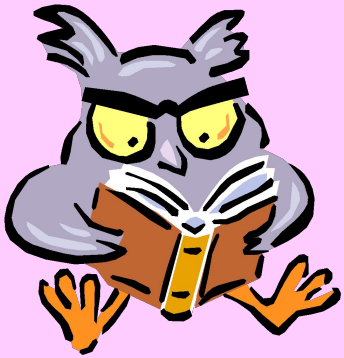

- **Правильный ответ:**
- **180°**

Два угла, у которых одна сторона общая, называются смежными

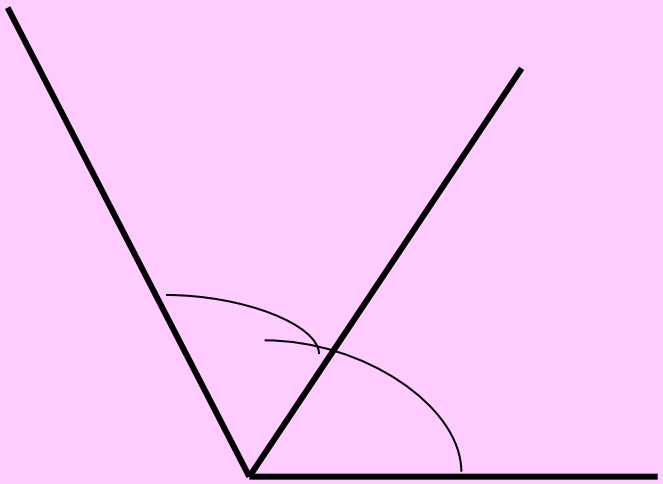

- ***Правильный ответ:*** Два угла, у которых одна сторона общая, а <u>две другие являются продолжениями одна другой,</u> называются смежными

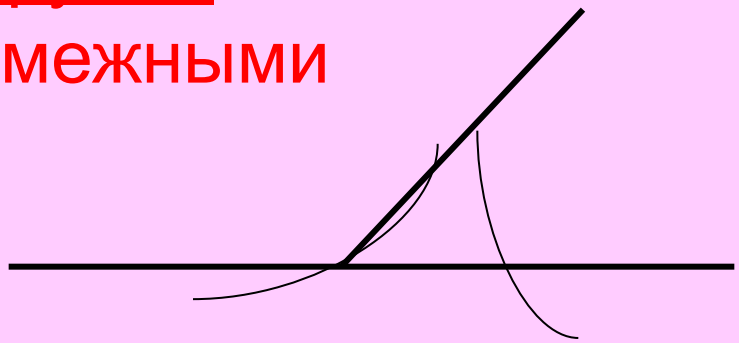

Сумма вертикальных углов равна 180 градусов

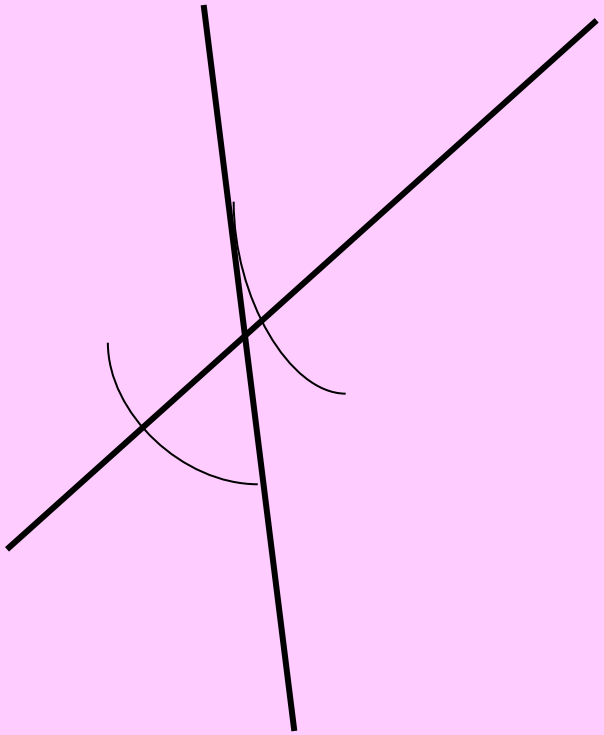

- **Правильный ответ**: *Вертикальные углы равны*

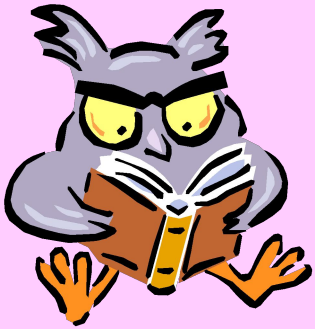

Если две прямые пересекаются, то они перпендикулярны

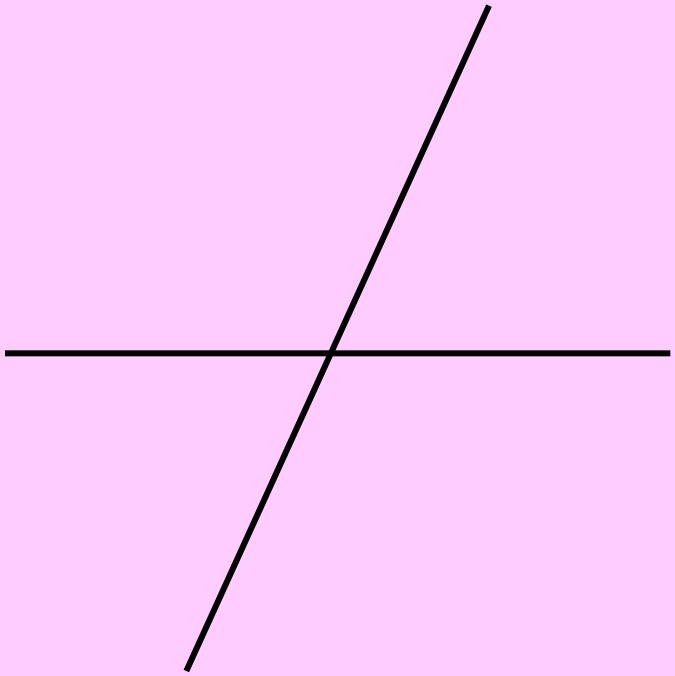

- **Правильный ответ**: *Если две прямые при пересечении <u>образуют прямые углы,</u> то они перпендикулярны*

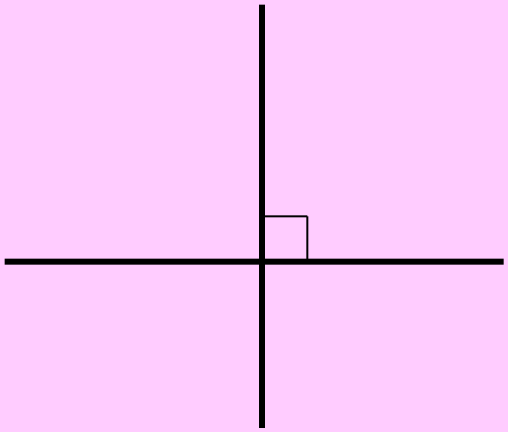

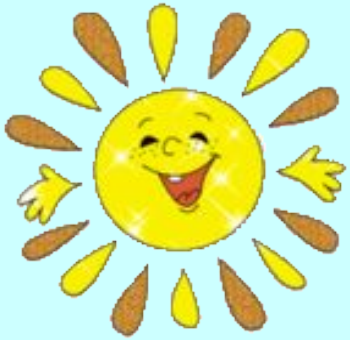

Треугольники

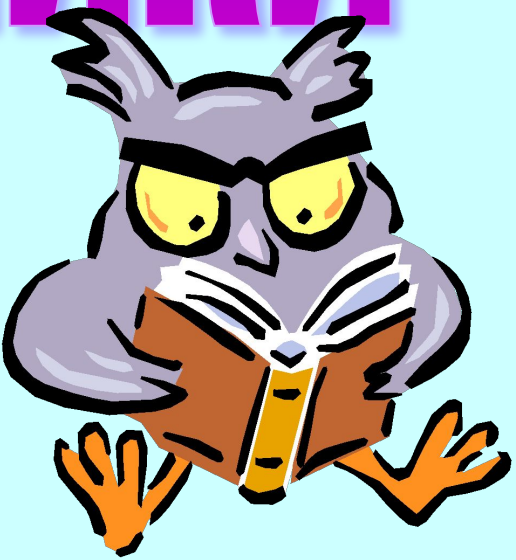

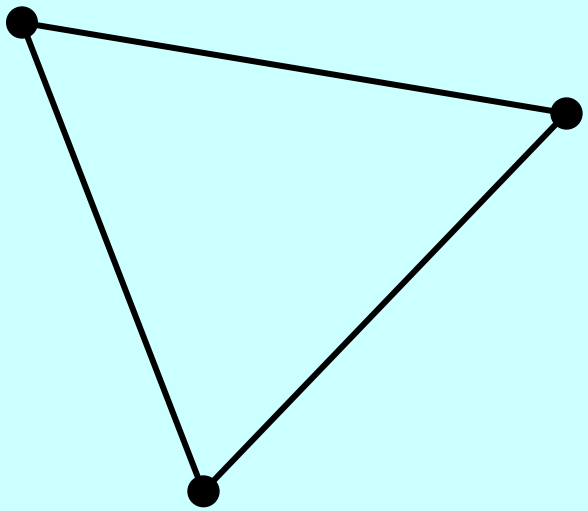

Треугольником называется геометрическая фигура, состоящая из трёх точек и трёх отрезков, попарно соединяющих эти точки

- **Правильный ответ:** ***Треугольником называется геометрическая фигура, состоящая из трёх точек, <u>не лежащих на одной прямой</u>, и трёх отрезков, попарно соединяющих эти точки***

Треугольники равны по первому признаку

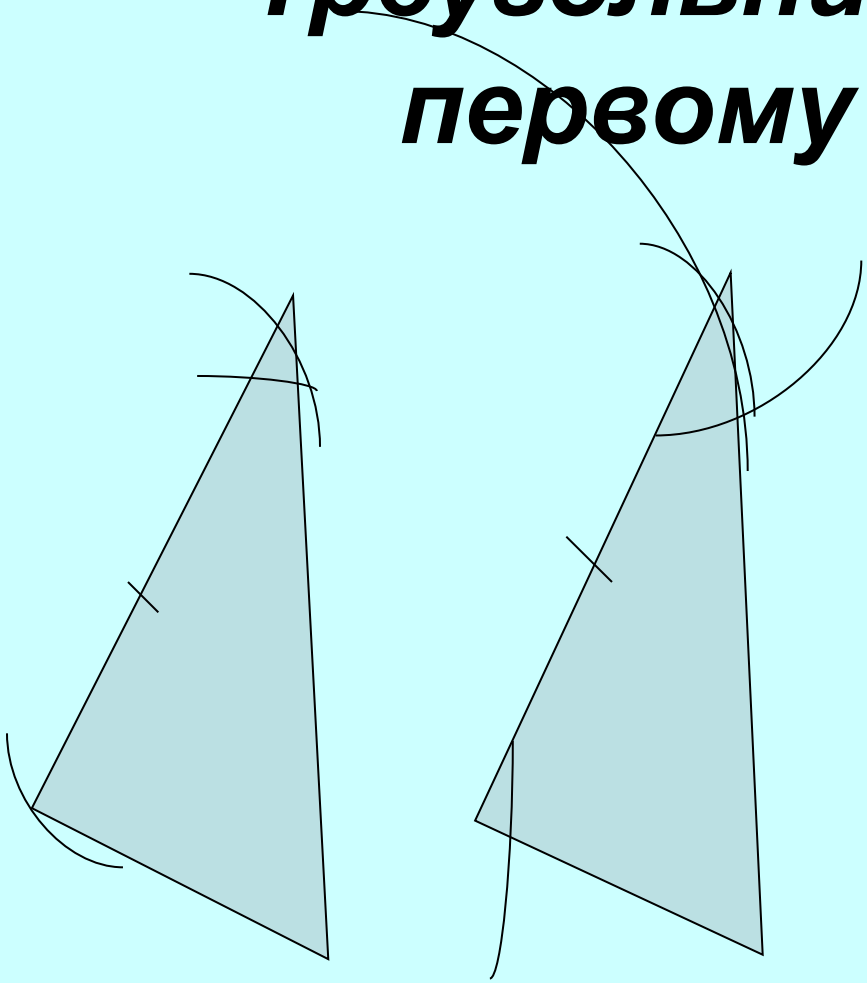

- ***Правильный ответ:***
- по второму признаку

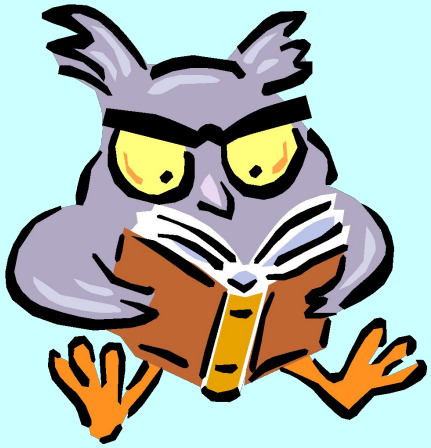

Треугольники равны по 2 признаку

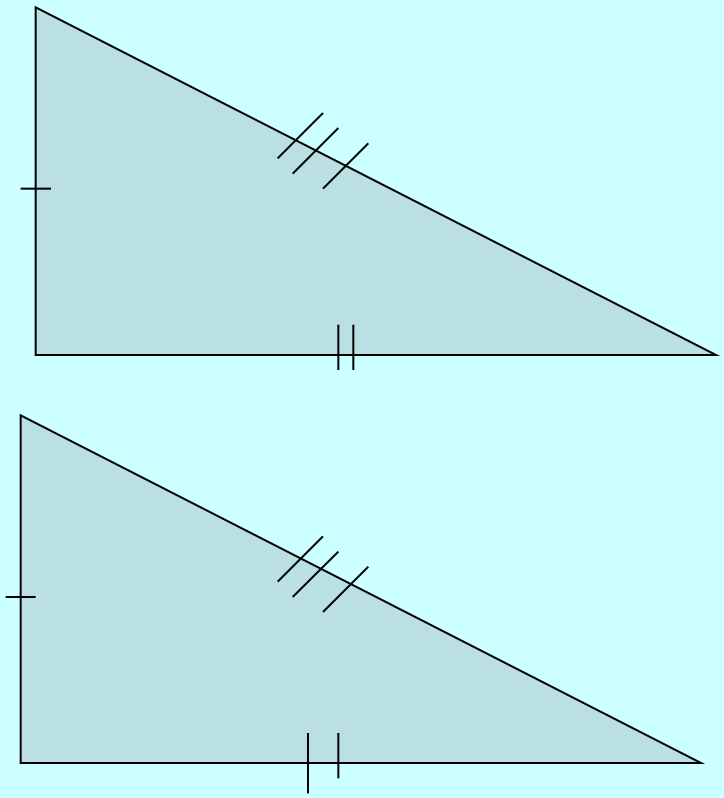

- **Правильный ответ**:
- *По третьему признаку*

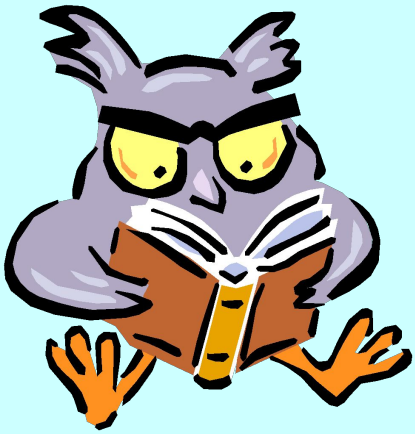

Треугольники равны по третьему признаку

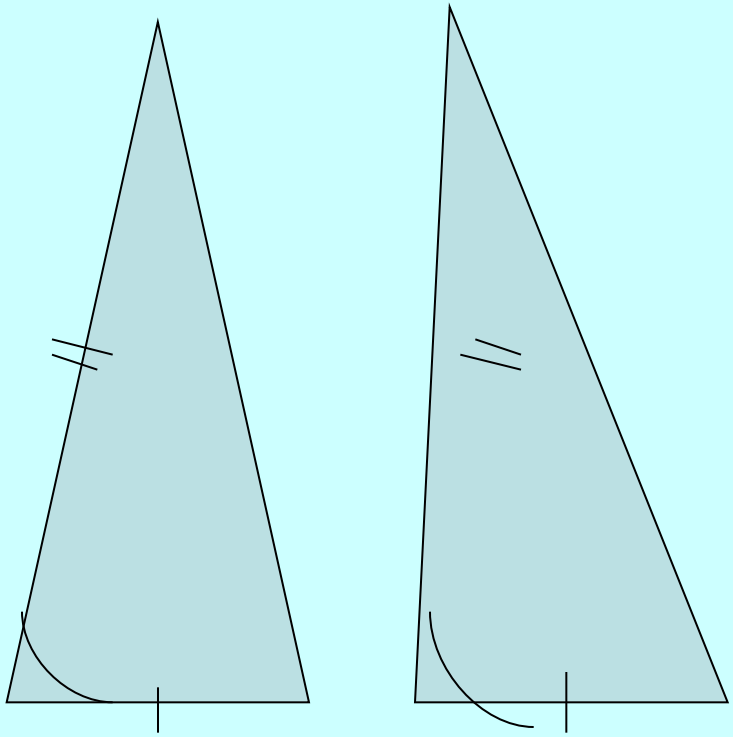

- **Правильный ответ:**
- по первому признаку

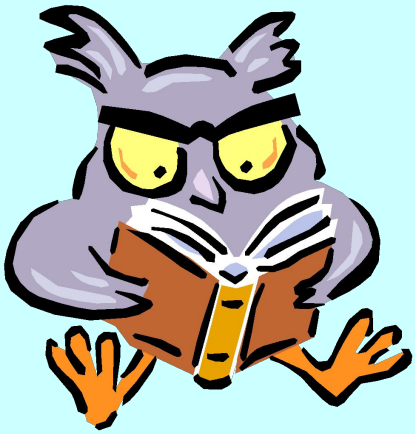

Данные треугольники равны

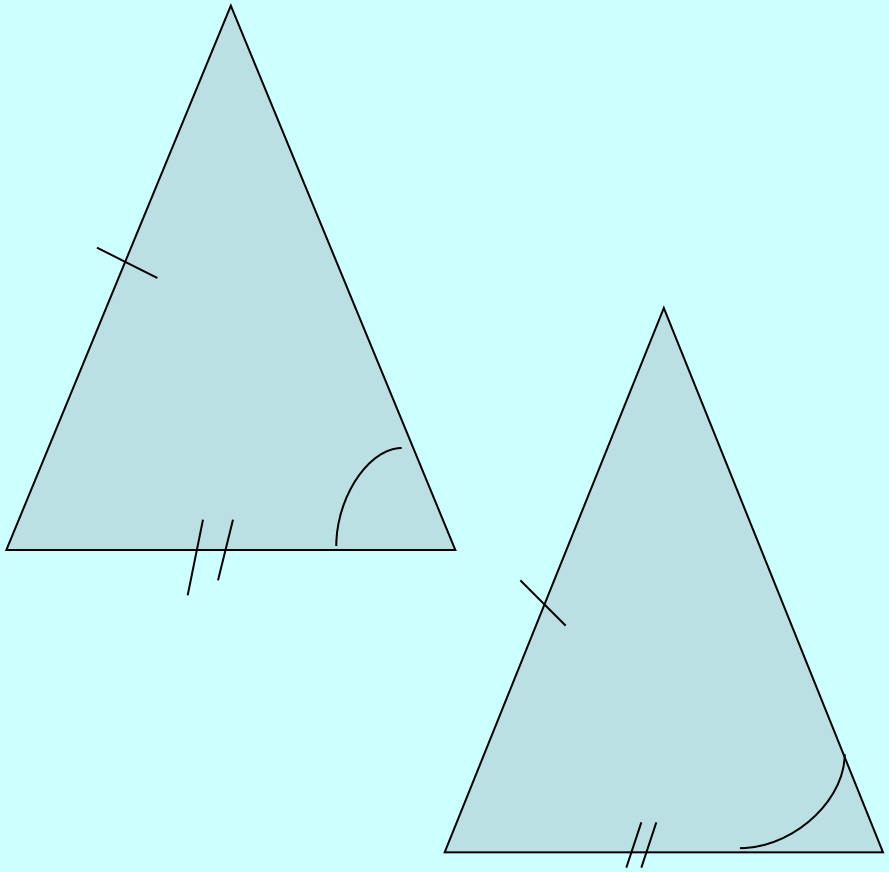

- **Правильный ответ:**
- нет

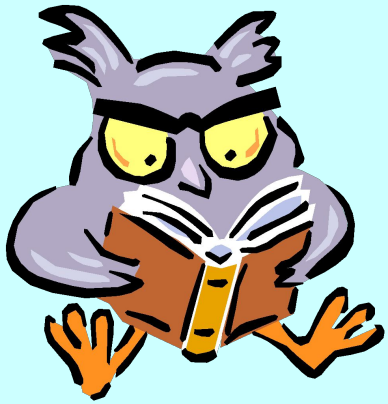

Данные треугольники не равны

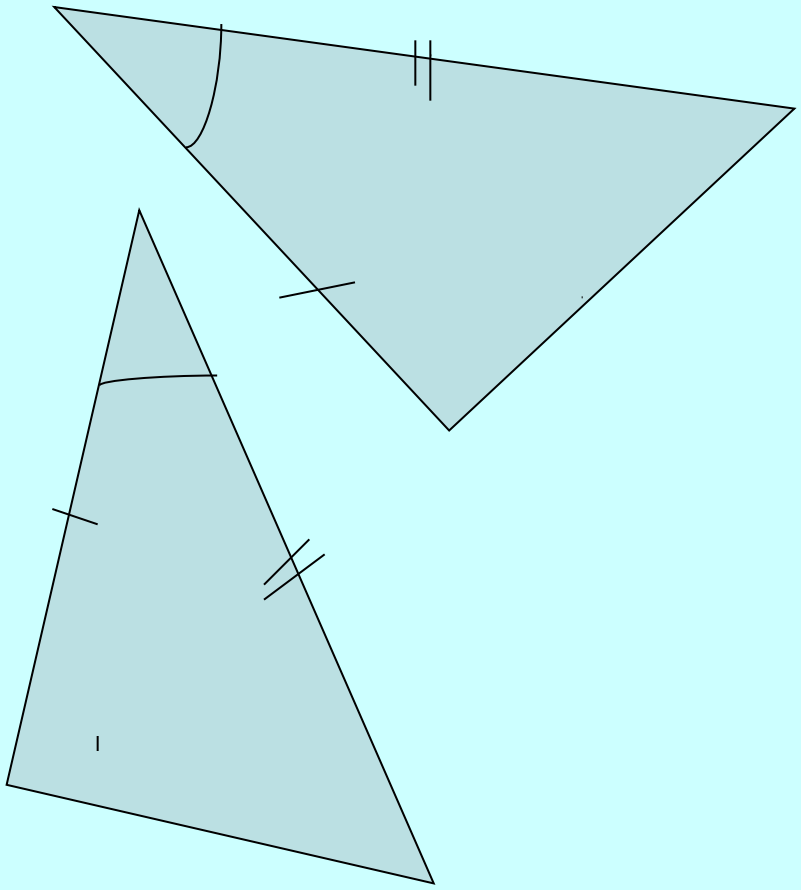

Правильный ответ:

равны по первому признаку

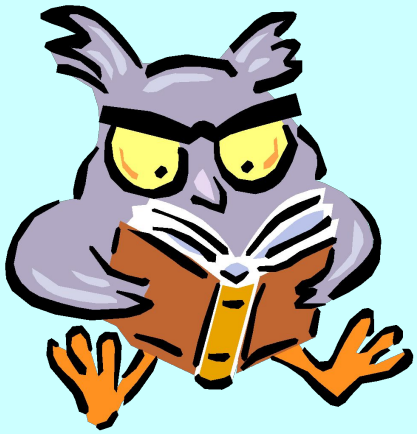

Медианой треугольника называется середина стороны

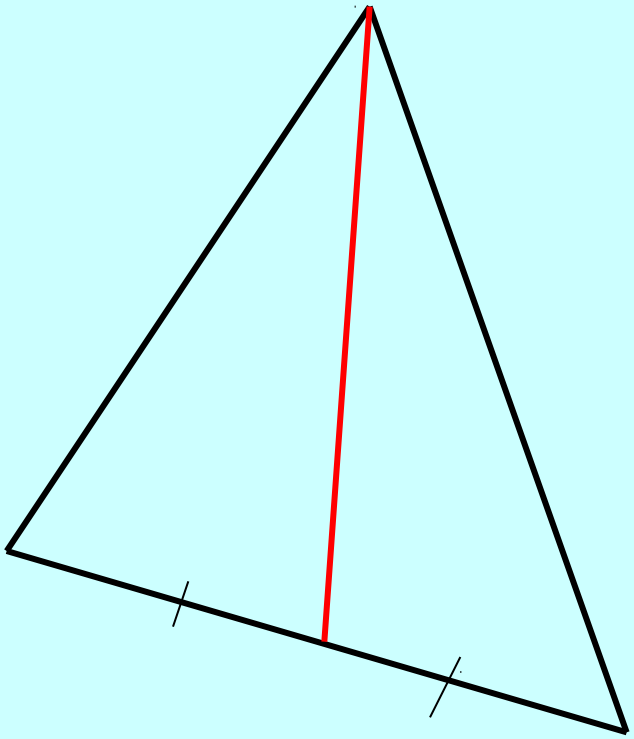

- **Правильный ответ:** ***Отрезок, соединяющий вершину треугольника с серединой противолежащей стороны***

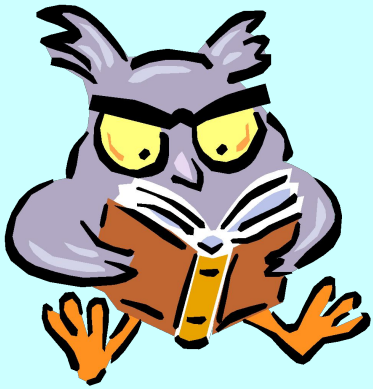

На рисунке построена биссектриса треугольника

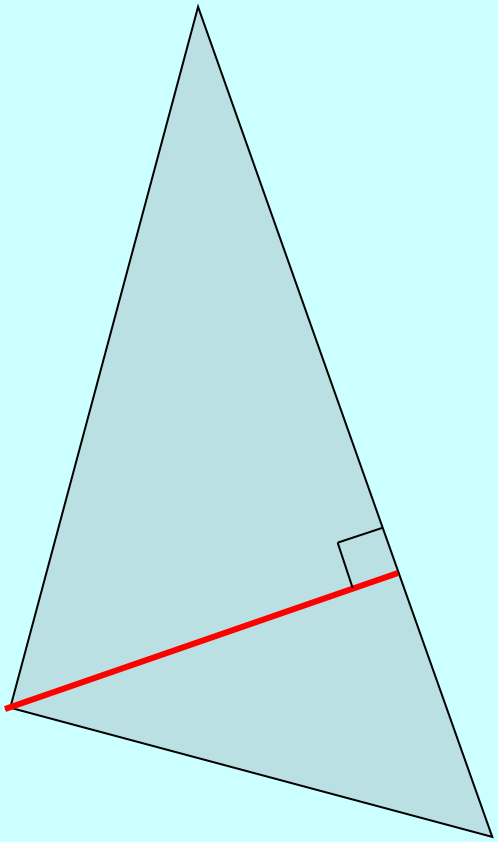

- **Правильный ответ:**
- ***высота***

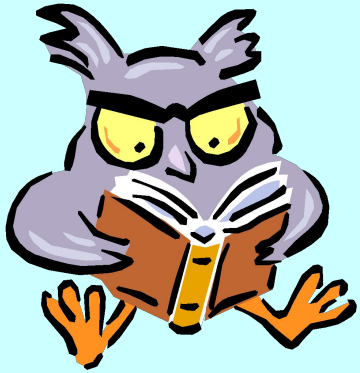

На рисунке построены высоты треугольника

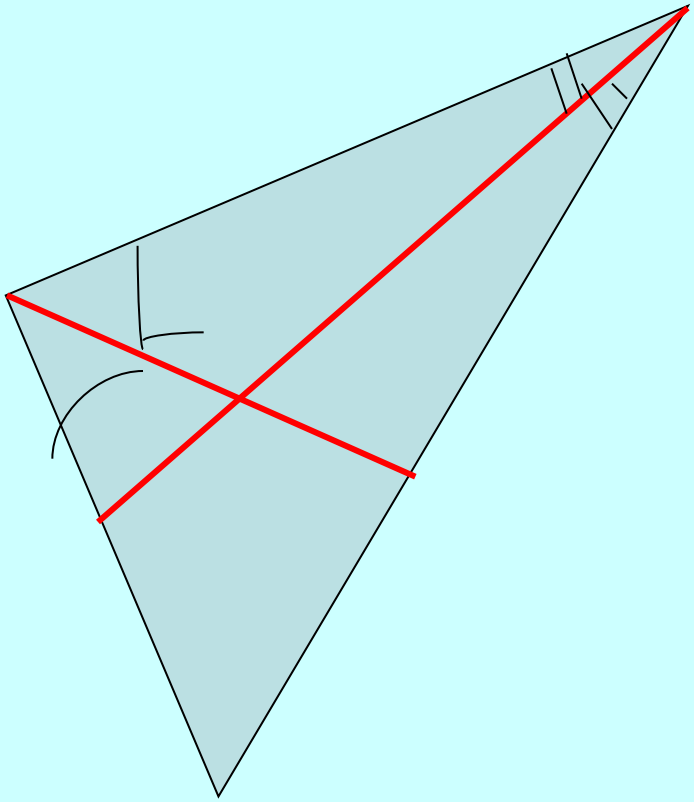

- **Правильный ответ:** ***биссектрисы***

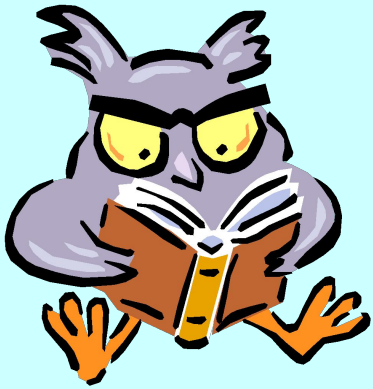

Треугольник называется равнобедренным, если у него все стороны равны

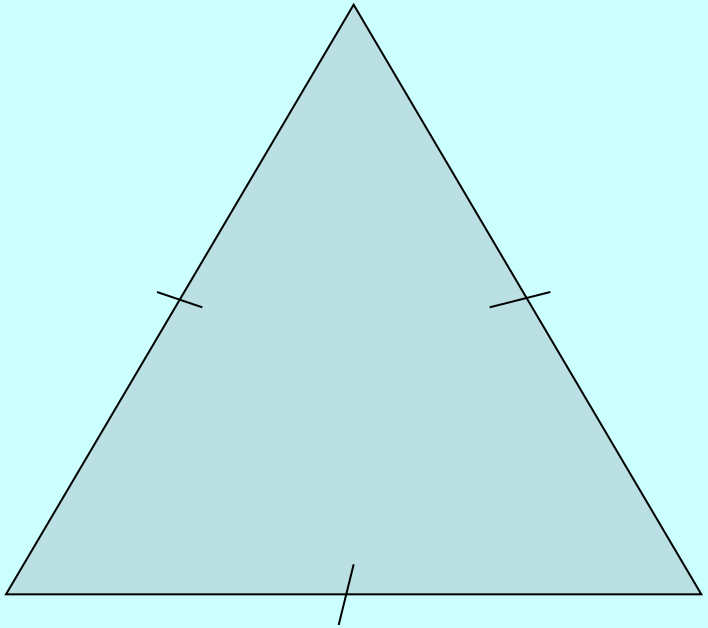

- **Правильный ответ:**
- ***Треугольник называется равнобедренным, если у него <u>две</u> стороны равны***

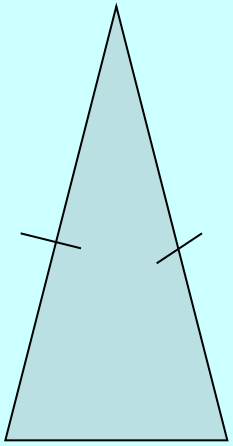

Данный треугольник является равнобедренным

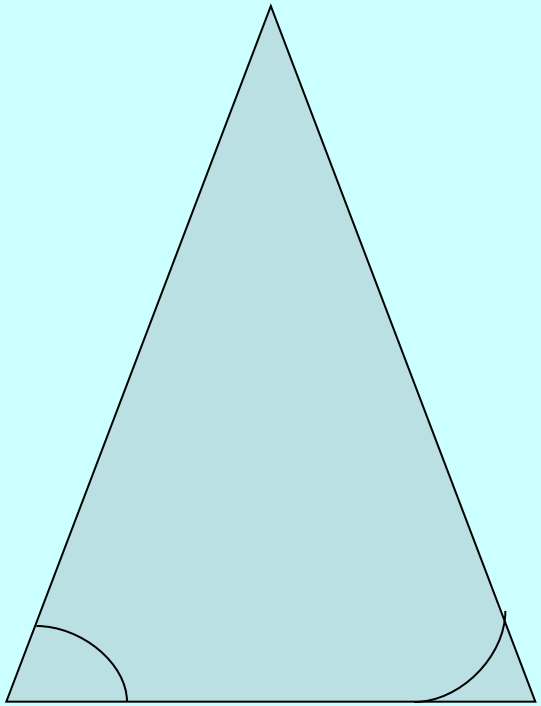

- **Правильный ответ:**
- *Да, по признаку равнобедренного треугольника*

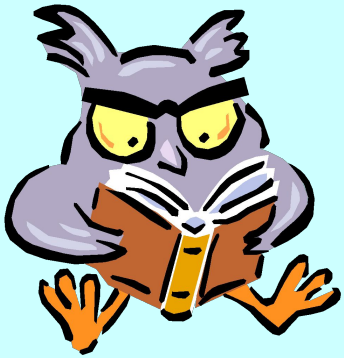

На рисунке изображена медиана

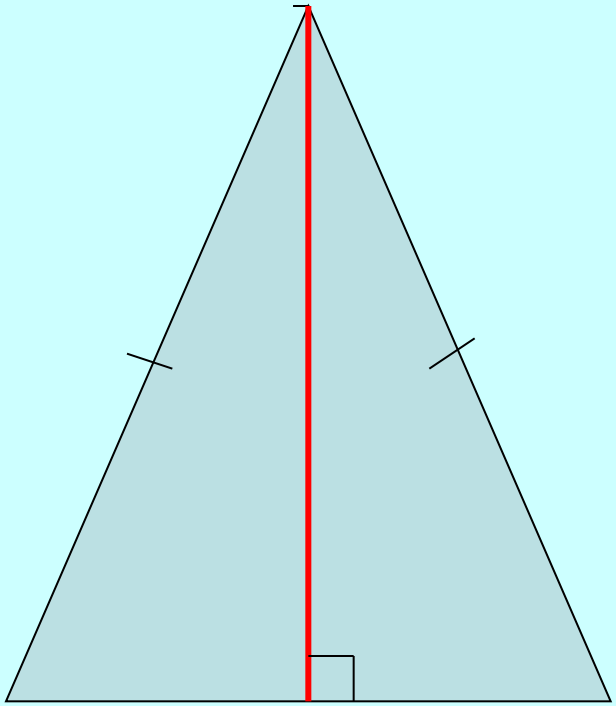

- **Правильный ответ:**
- ***медиана, биссектриса и высота равнобедренного треугольника***

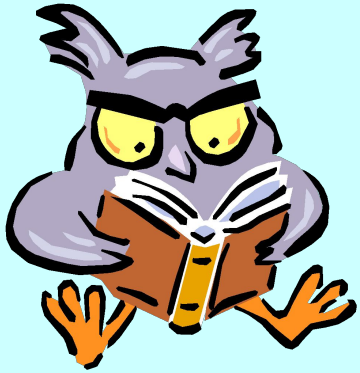

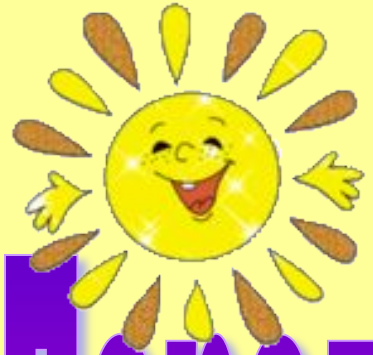

Параллельные прямые

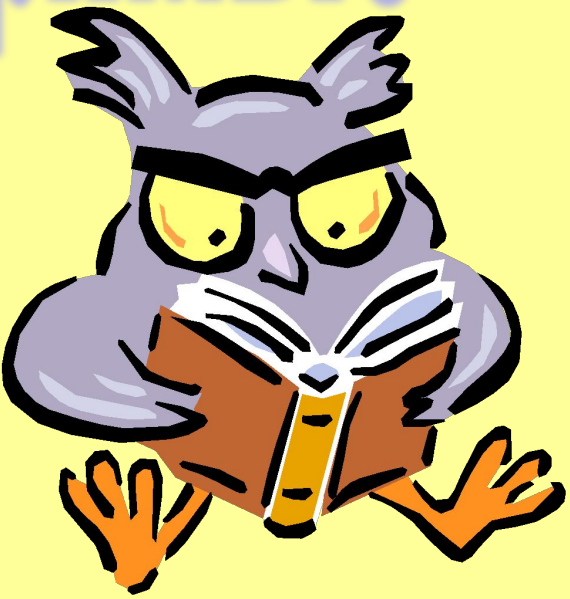

Две прямые называются параллельными, если они не пересекаются

Правильный ответ:

Две прямые на плоскости называются параллельными, если они не пересекаются

_____

_____

На рисунке отмечены накрест лежащие углы

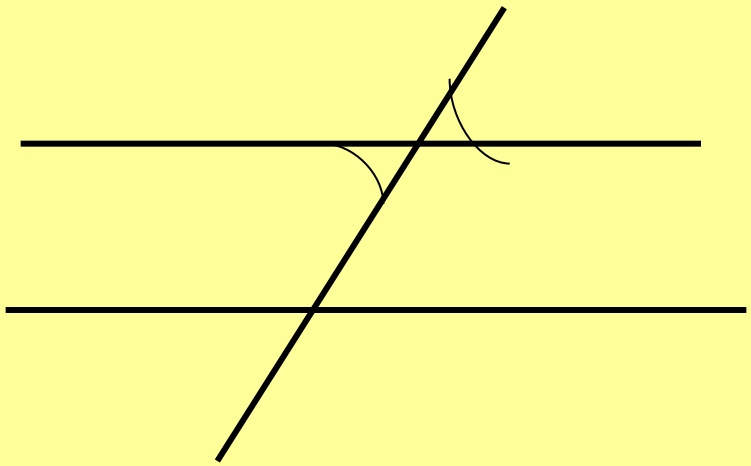

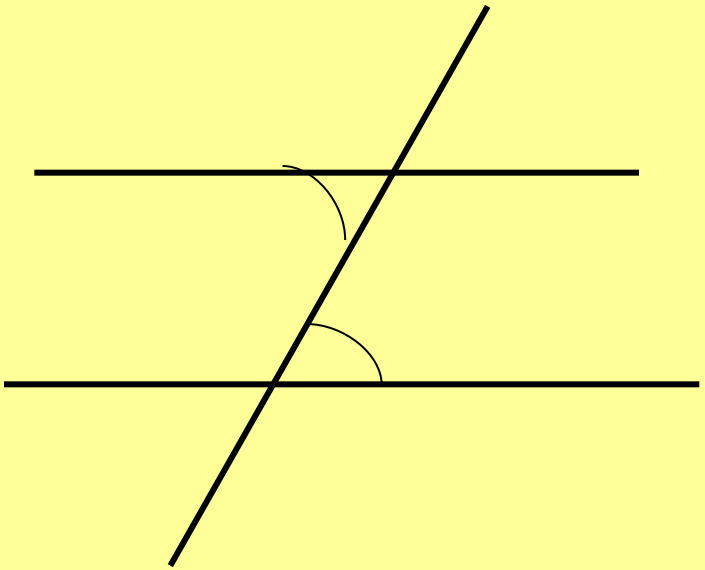

- **Правильный ответ:**

На рисунке отмечены односторонние углы

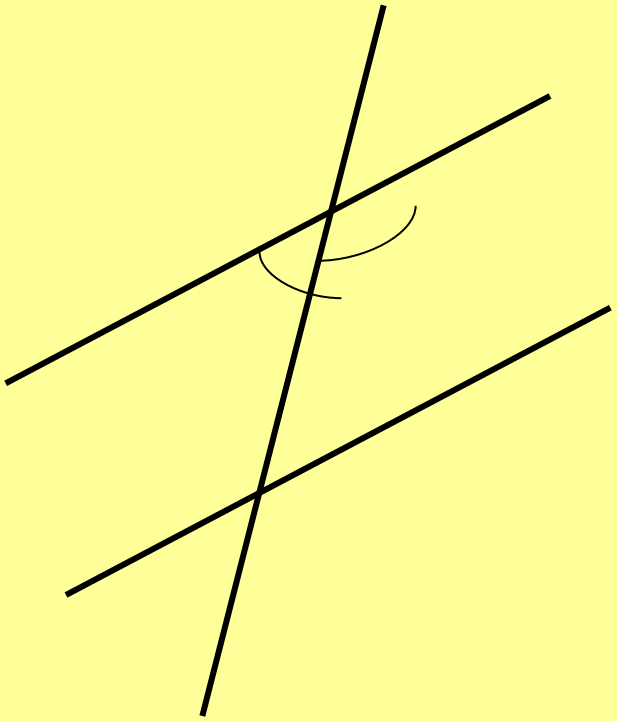

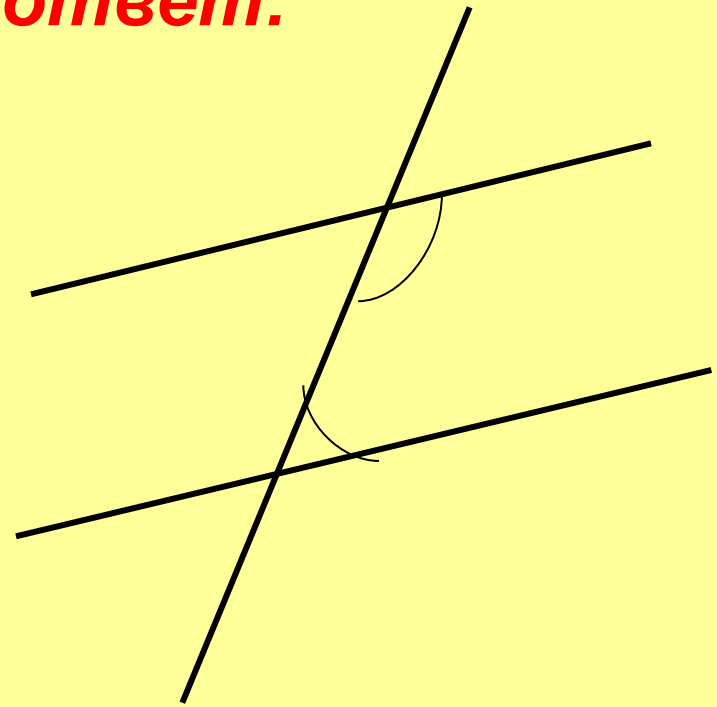

- **Правильный ответ:**

На рисунке изображены соответственные углы

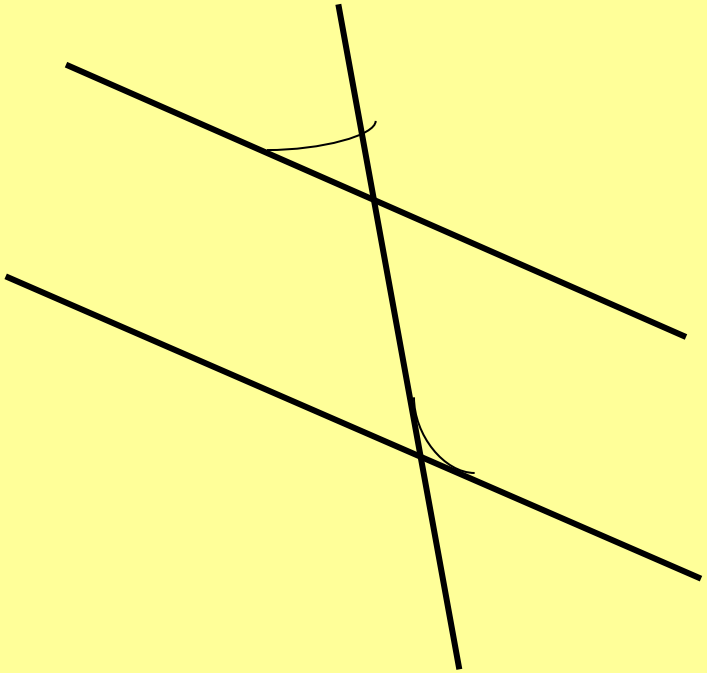

- **Правильный ответ:**

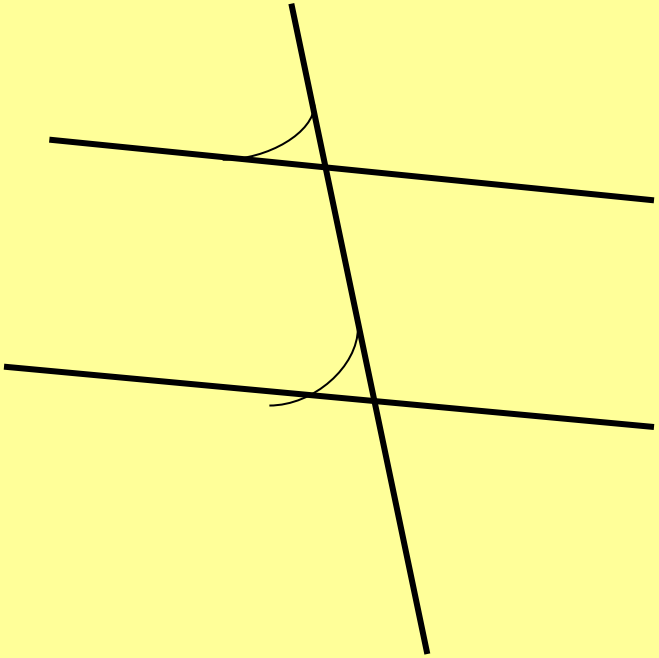

Данные прямые не параллельны

- **Правильный ответ:**
- **параллельны**

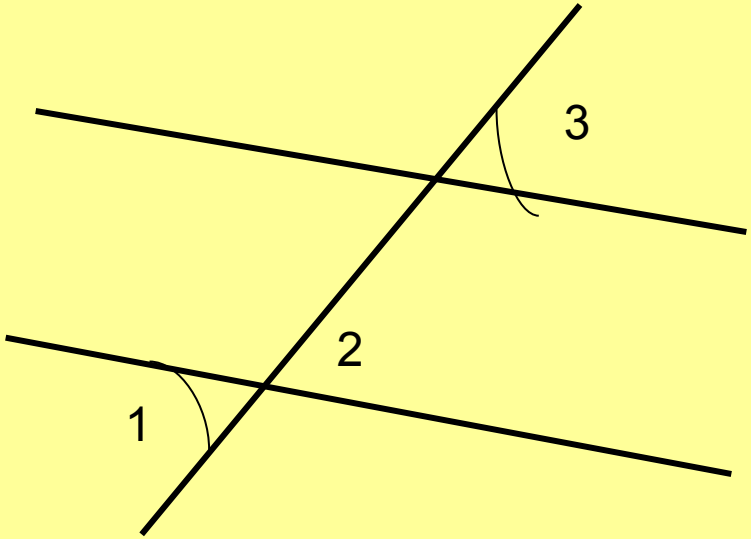

$$\angle 1 = \angle 2 (вертикальные)$$

$$\angle 2 = \angle 3 (соответственные)$$

Данные прямые параллельны

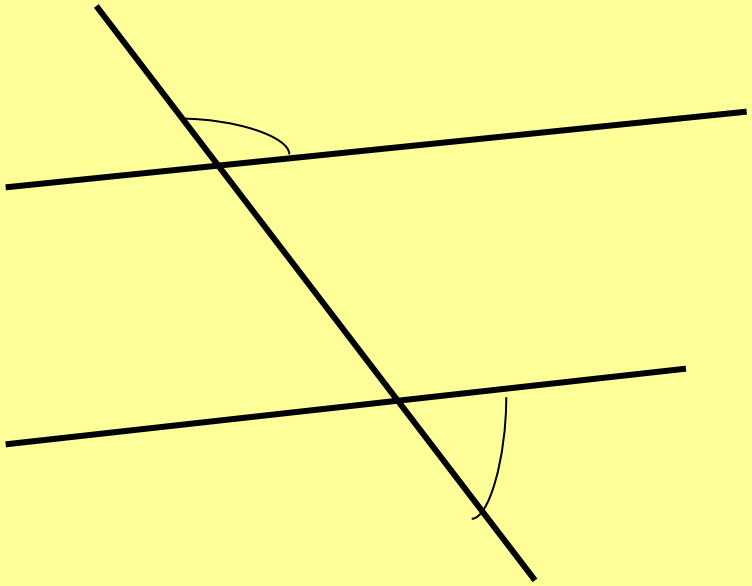

- Правильный ответ:
- нет

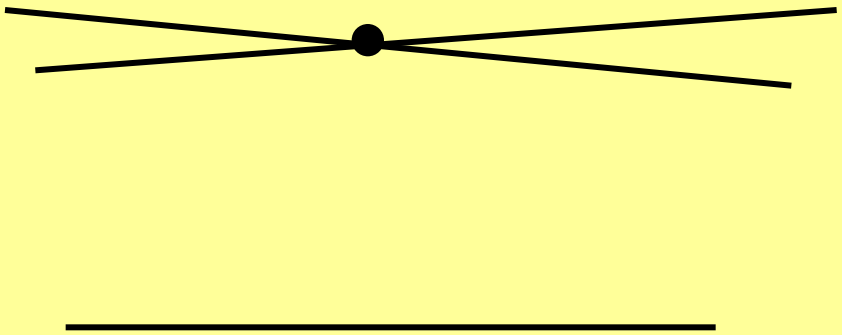

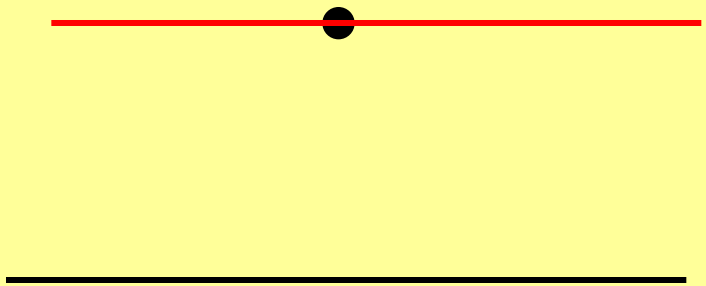

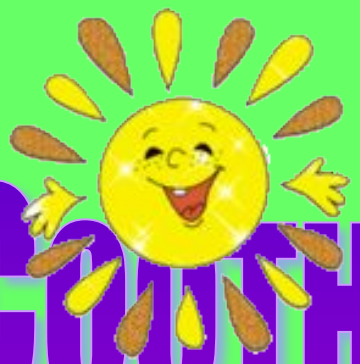

Через точку, не лежащую на данной прямой, можно провести две прямые, параллельные данной

- **Правильный ответ:**
- **только одну**

Соотношения между сторонами и углами треугольника

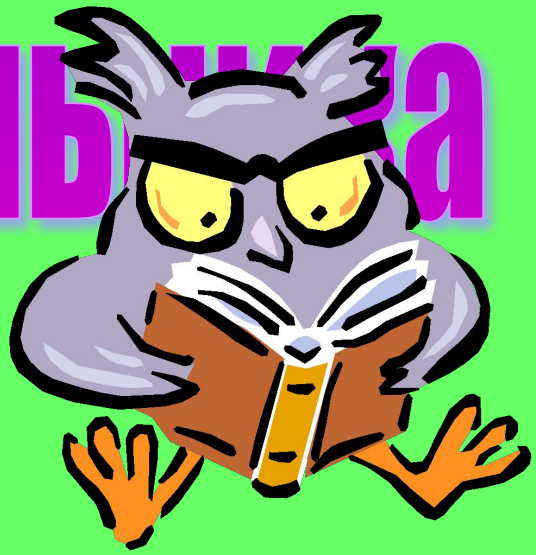

Сумма углов треугольника равна 360°

- **Правильный ответ:**
- **180°**

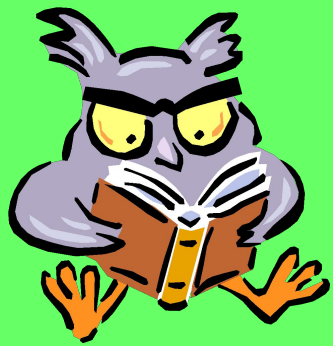

Величина угла В равна 50°

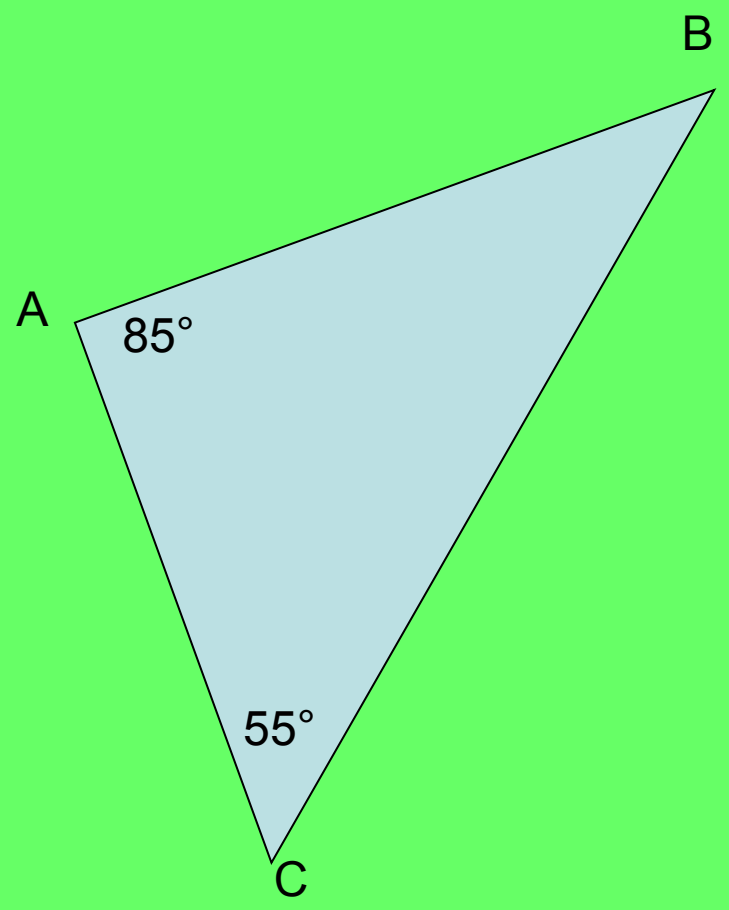

- **Правильный ответ:**
- **40°**

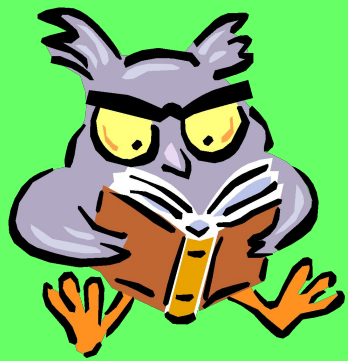

Величина угла А равна 80°

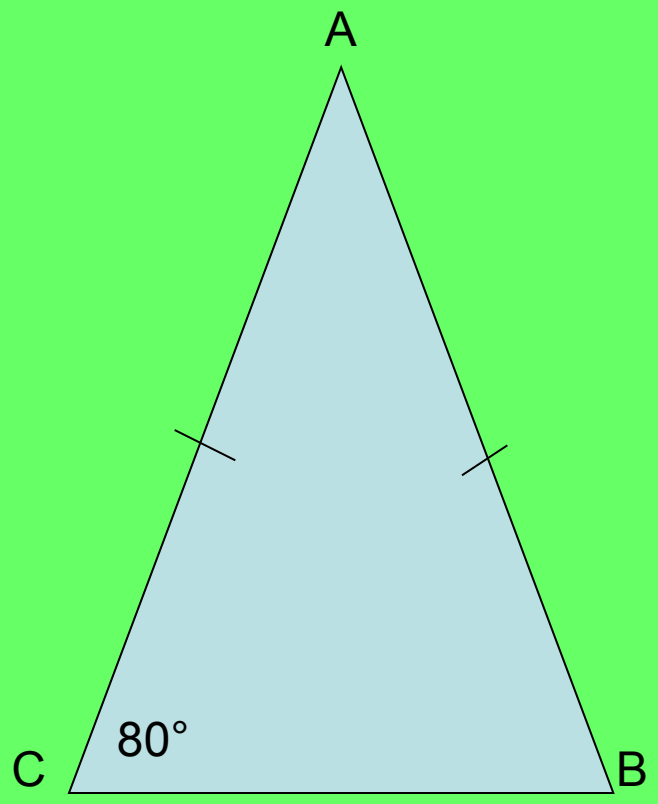

- **Правильный ответ:**
- **20°**

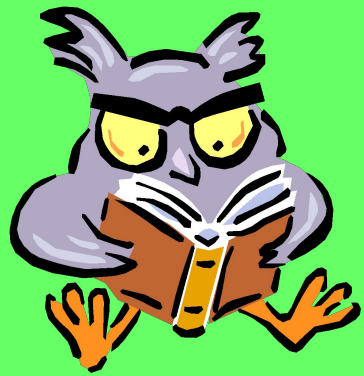

Треугольник АВС – тупоугольный

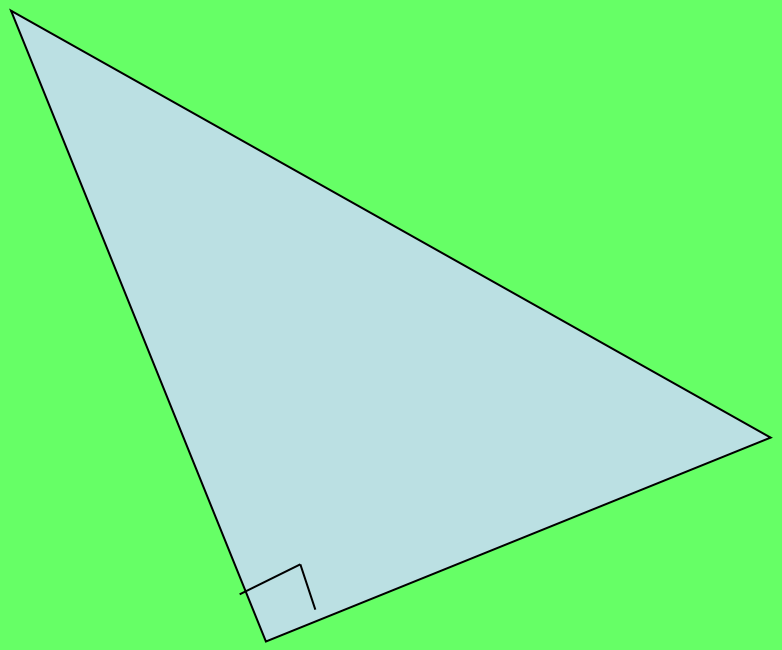

- **Правильный ответ:**
- **прямоугольный**

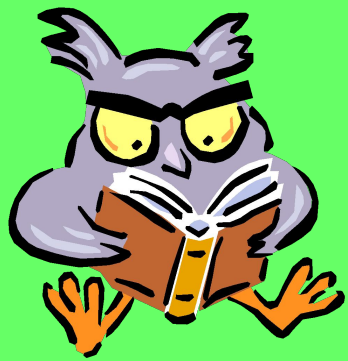

Треугольник АВС – прямоугольный

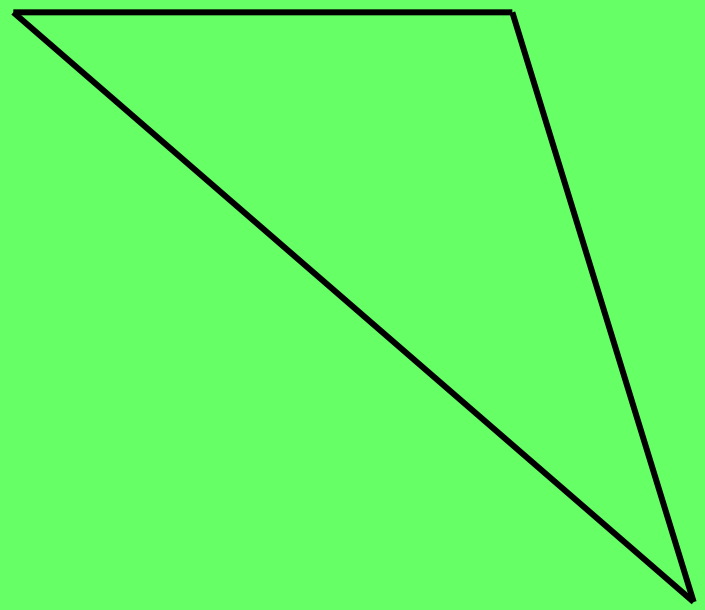

- **Правильный ответ:**
- **тупоугольный**

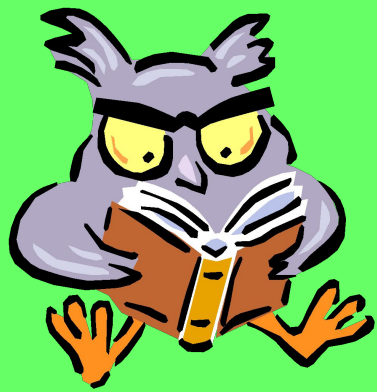

AB – гипотенуза треугольника

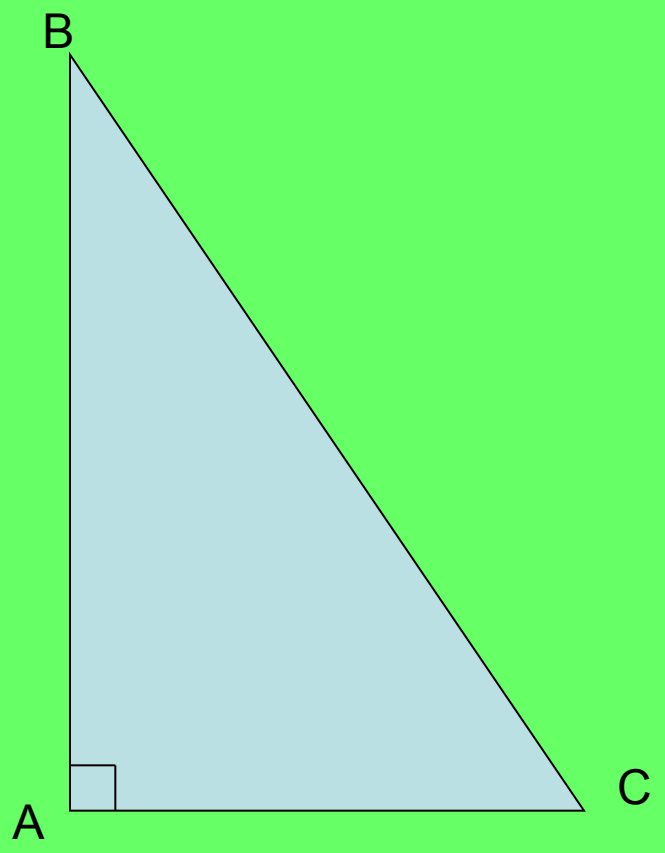

- **Правильный ответ:**
- ***катет***

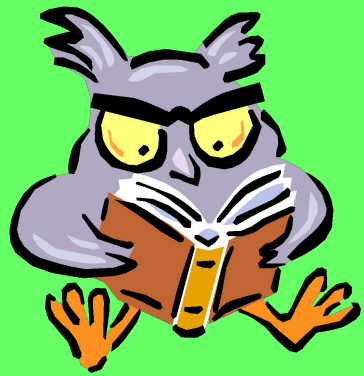

Сторона АВ больше стороны ВС

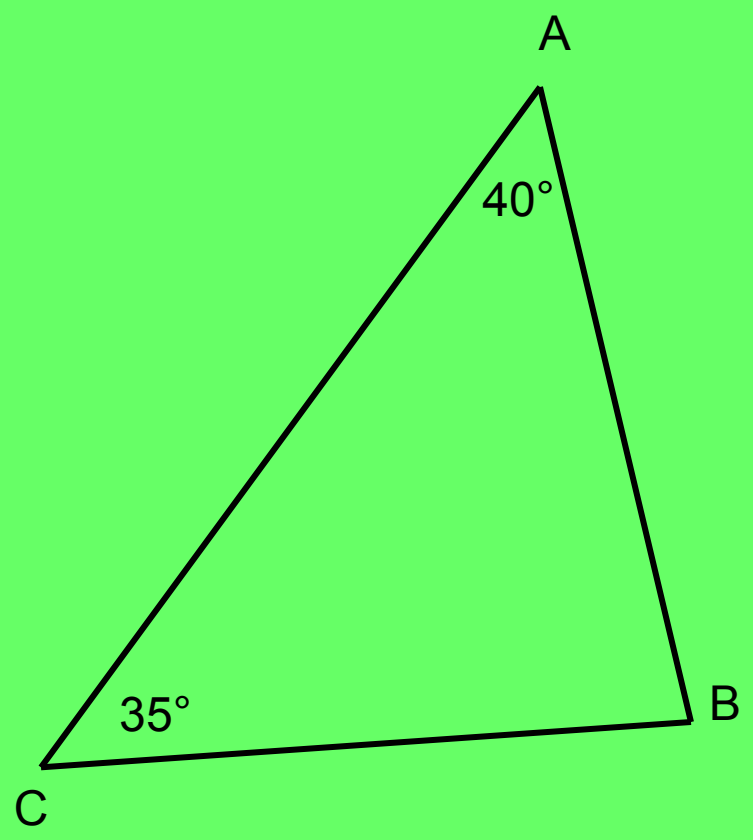

- ***Правильный ответ:***
- **АВ<ВС (против большего угла лежит большая сторона)**

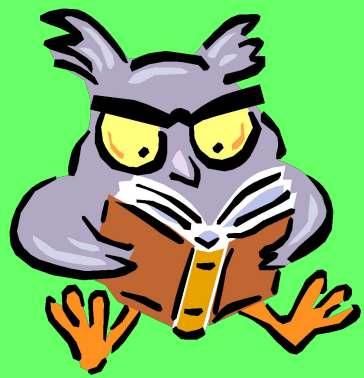

BC = AB + AC

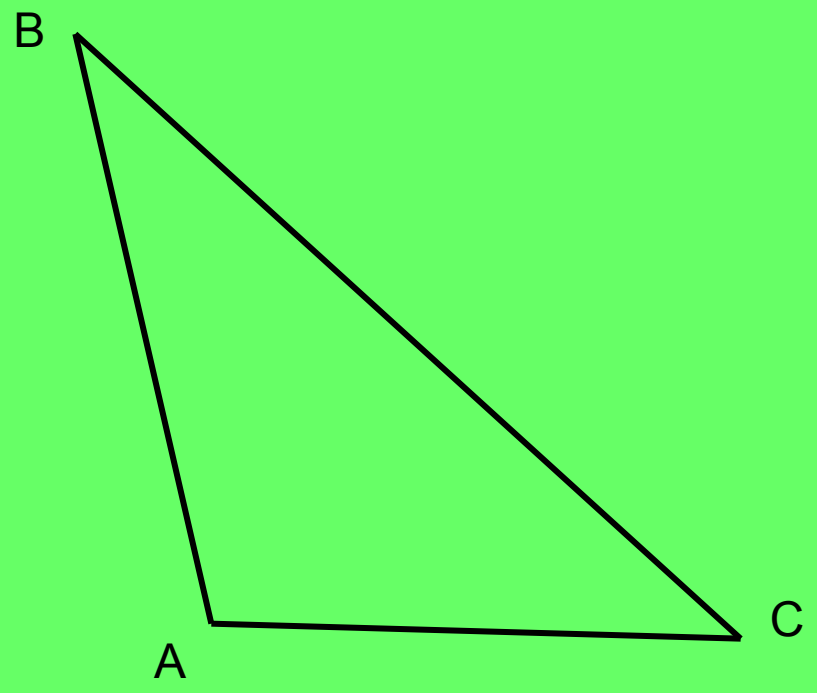

- ***Правильный ответ:***
- **BC<AB+AC**
  (каждая сторона треугольника меньше суммы двух других сторон)

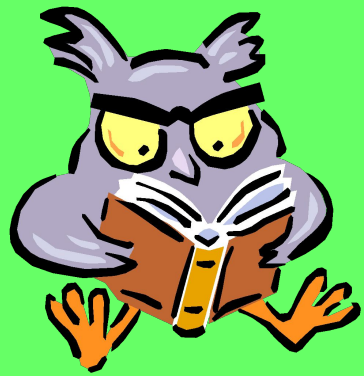

Катет АС равен 10 см

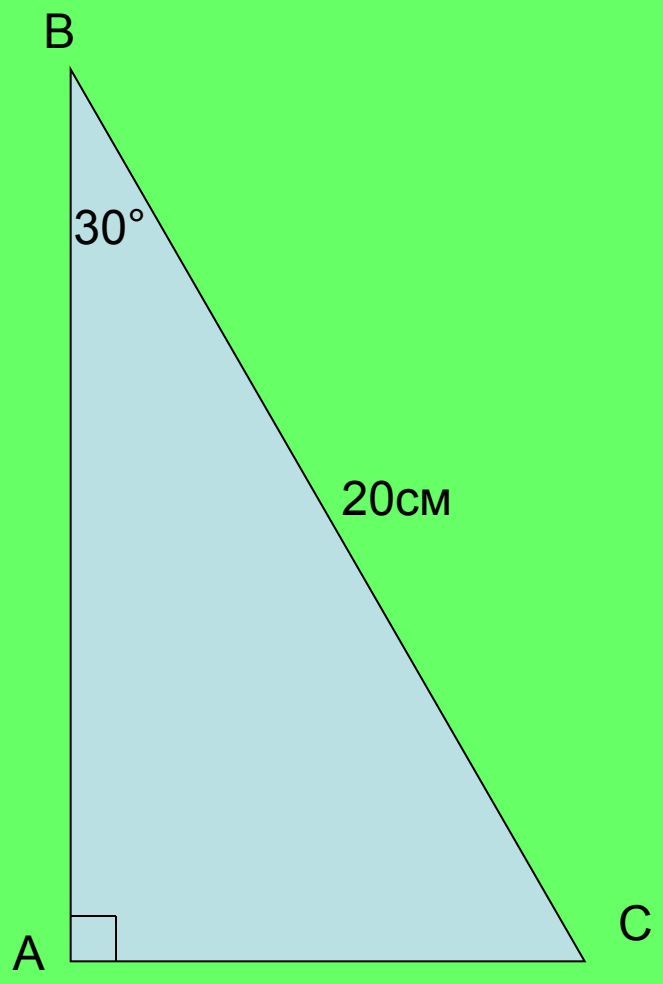

- **Правильный ответ:**
- **10см.**
- **(Катет, лежащий против угла в 30°, равен половине гипотенузы)**

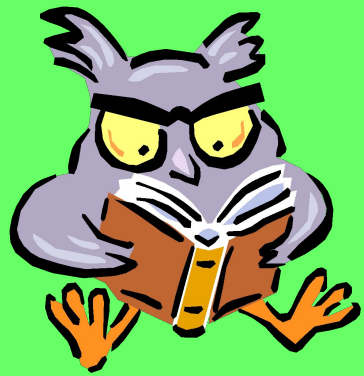

Сторона ВС = 6см

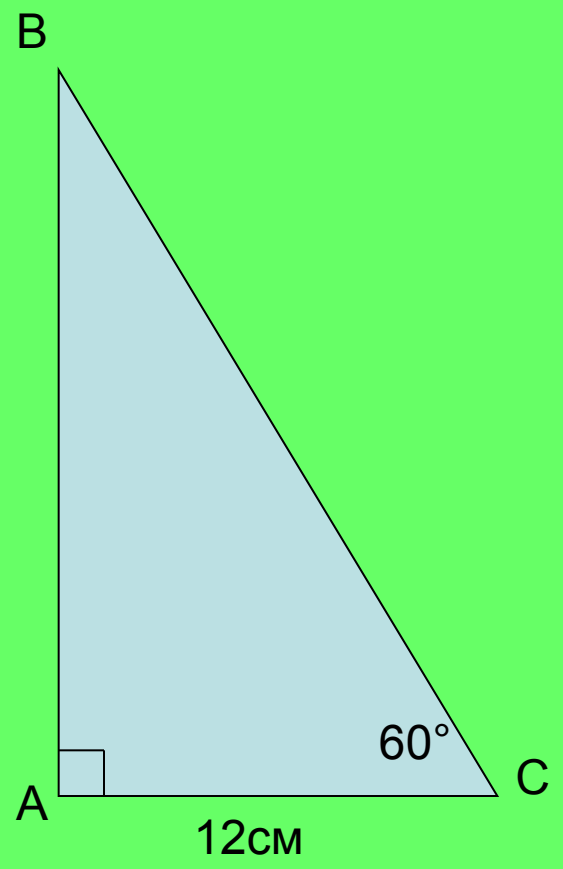

- **Правильный ответ:**
- ***24 см***

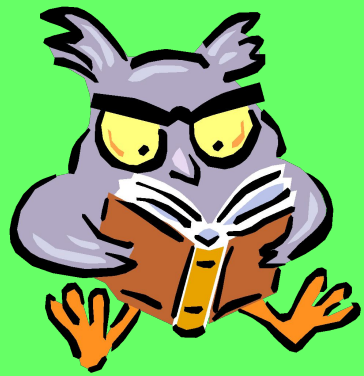

Расстоянием от точки до прямой называется длина отрезка, соединяющего эту точку с точкой на прямой

- **Правильный ответ:**

Расстоянием от точки до прямой называется длина <u>перпендикуляра</u>, проведённого из точки к прямой

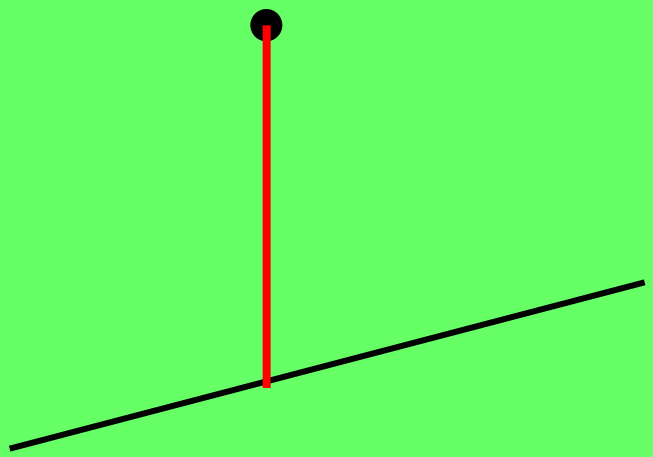

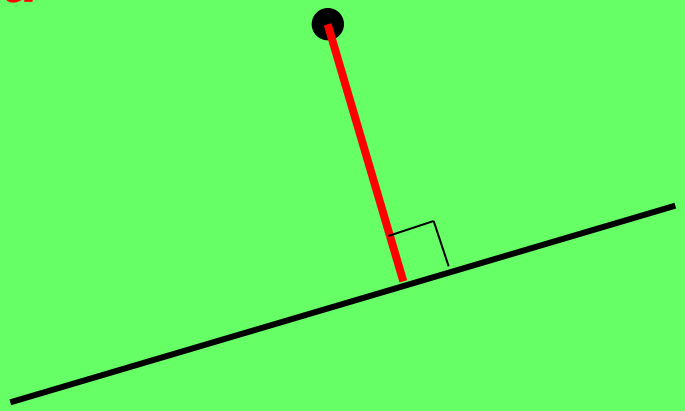

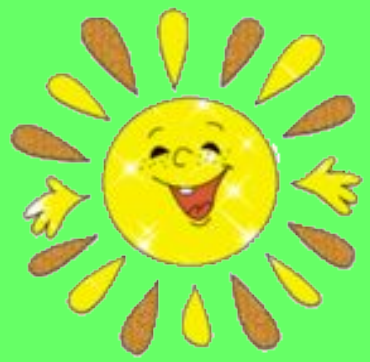

Геометрия – сложный предмет!
Но свои показали вы знания.
Молодцы! Вам удач и побед
на трудной дороге познания!

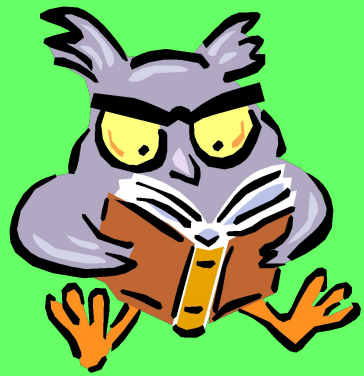

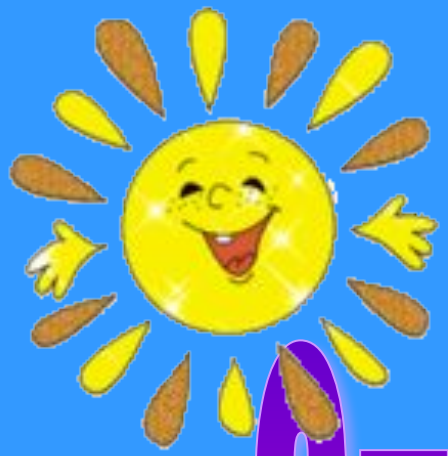

Спасибо за урок!

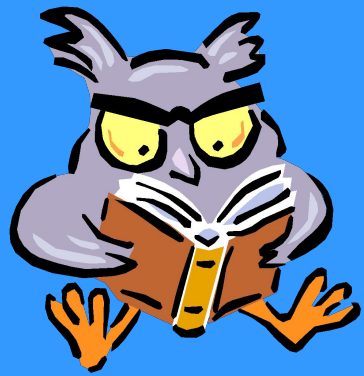