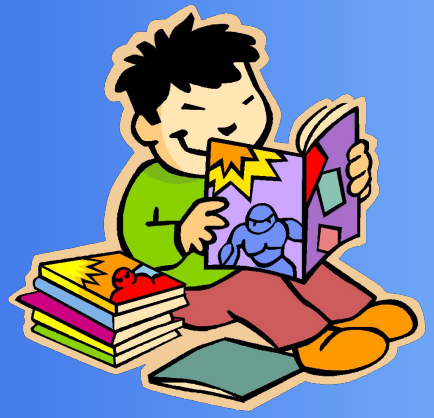

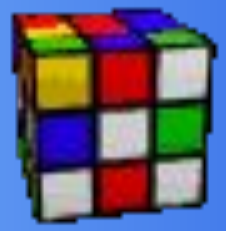

МАТЕМАТИКА

1 класс

Упражнения для устного счёта

Презентацию подготовила Константинова И.Н.
Учитель начальных классов I квалификационной категории
МОУ «Пановская СОШ» Пестречинского р-на РТ
Эл. адрес kinkin.63@bk.ru

Содержание.

1. Счёт предметов
2. Сравнение предметов
3. Состав чисел
4. Пример по рисунку
5. Вопросы на внимание
6. Задачи на нахождение остатка.
7. Задачи на сравнение

СКОЛЬКО?
Покажи нужную цифру

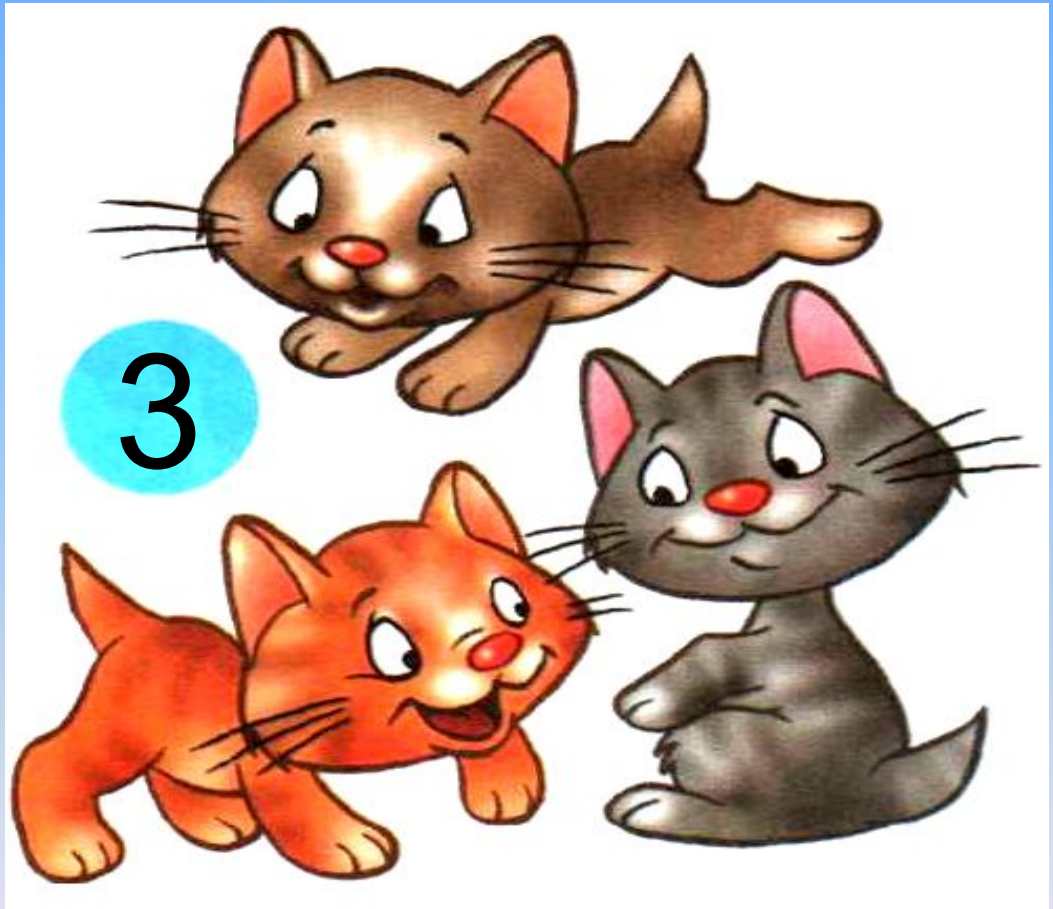

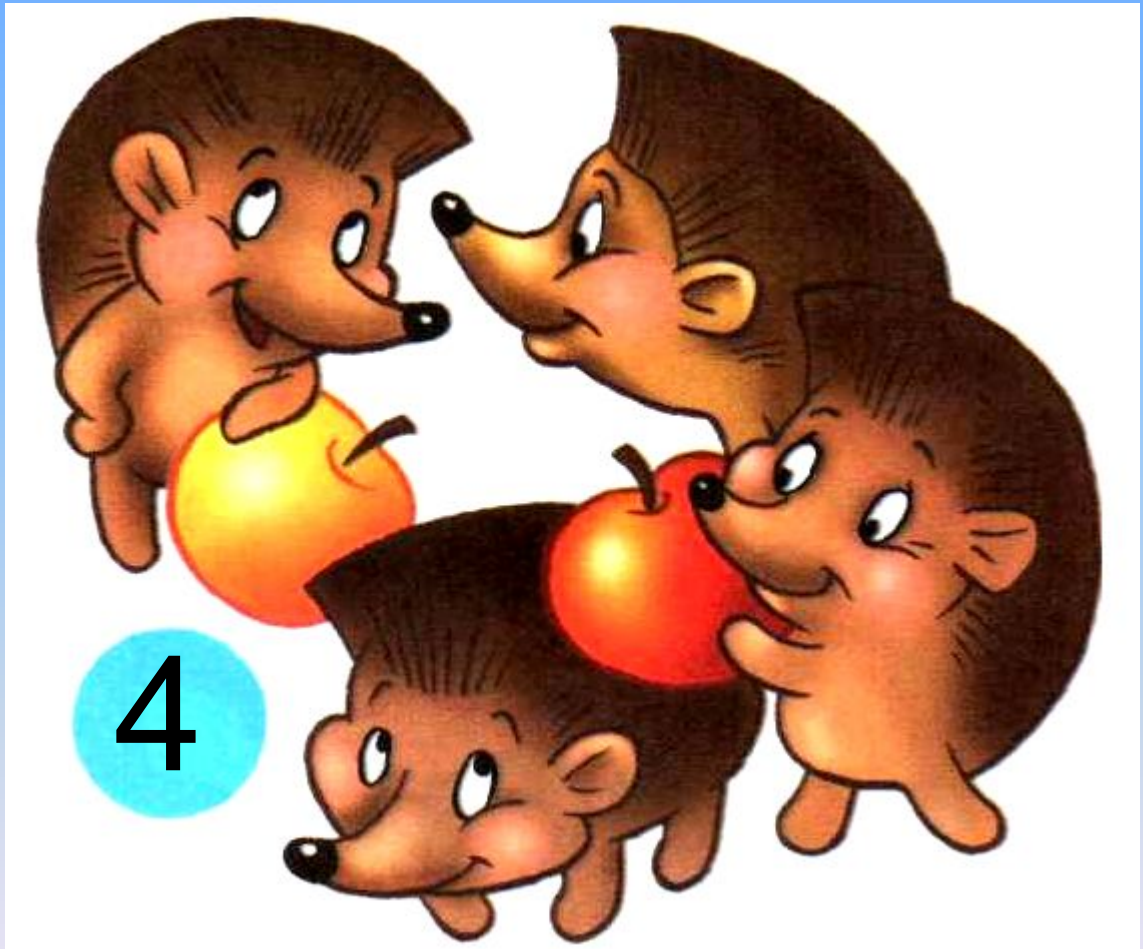
4

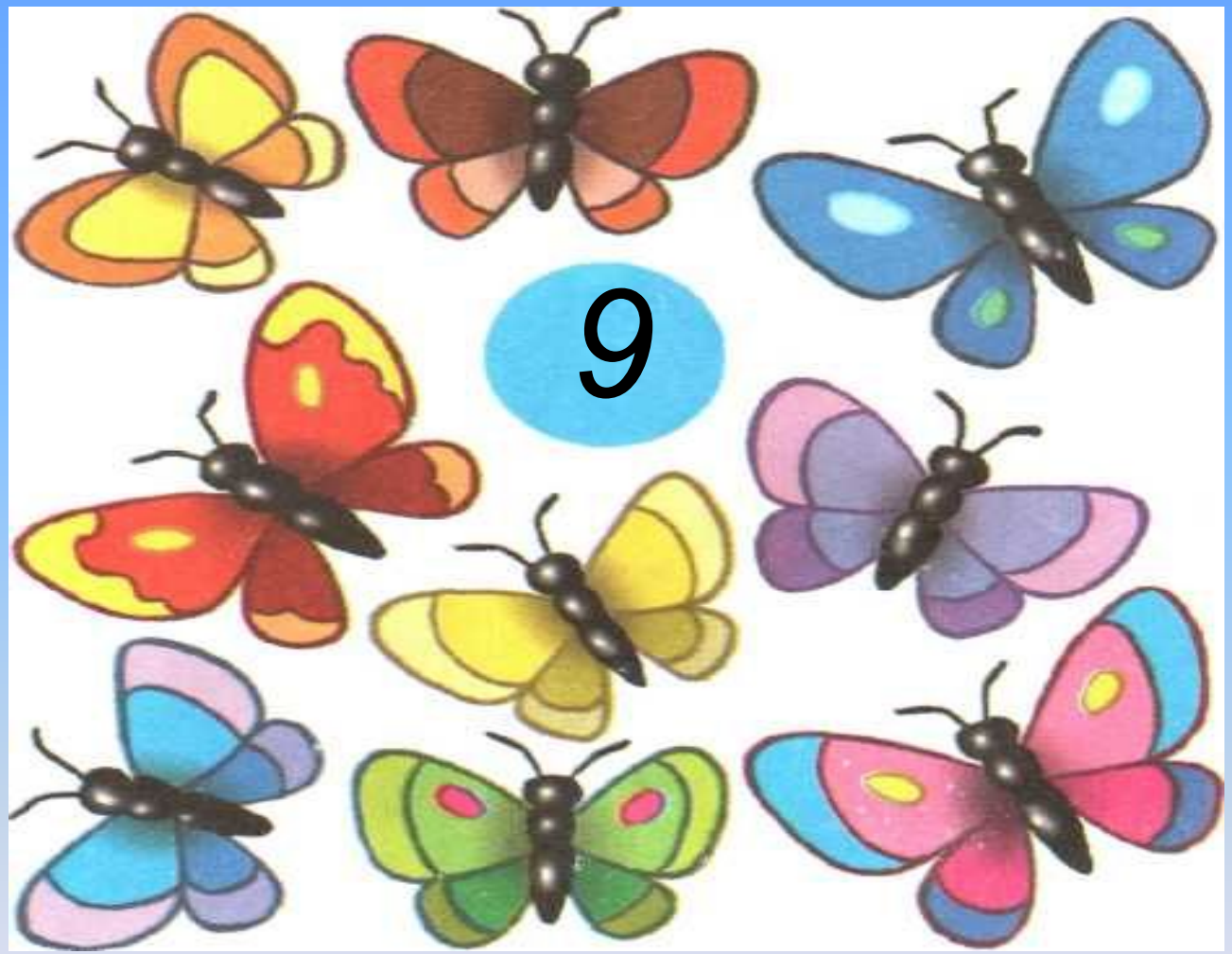
9

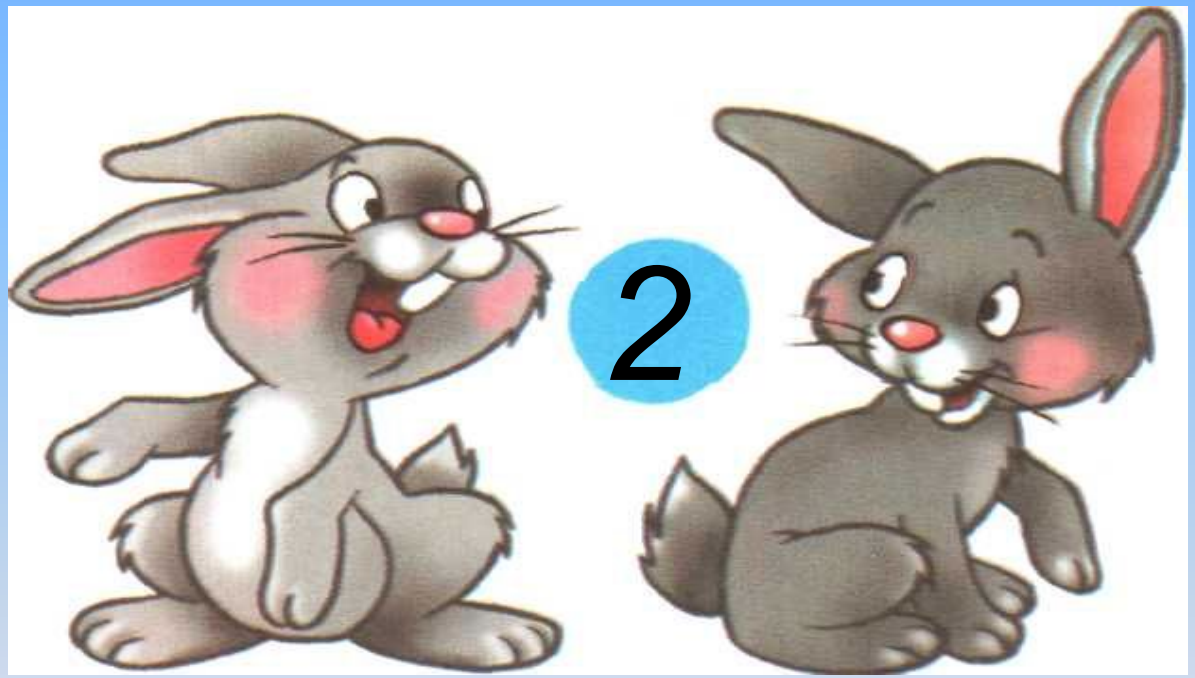
2

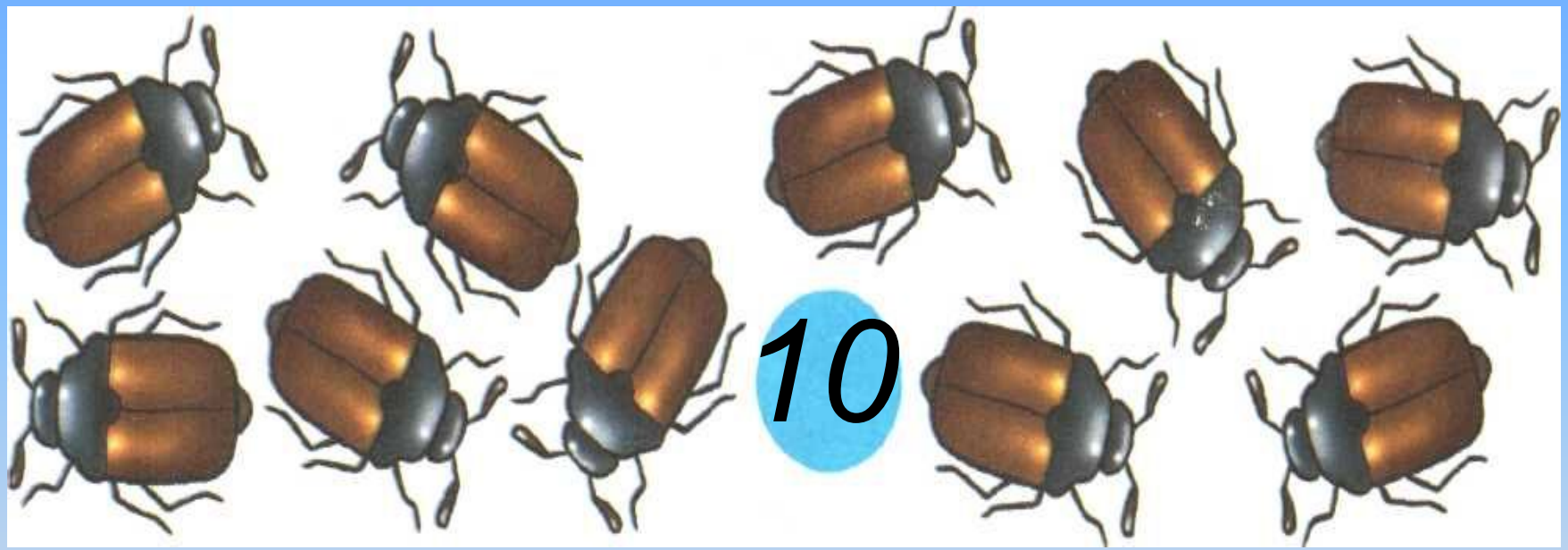
10

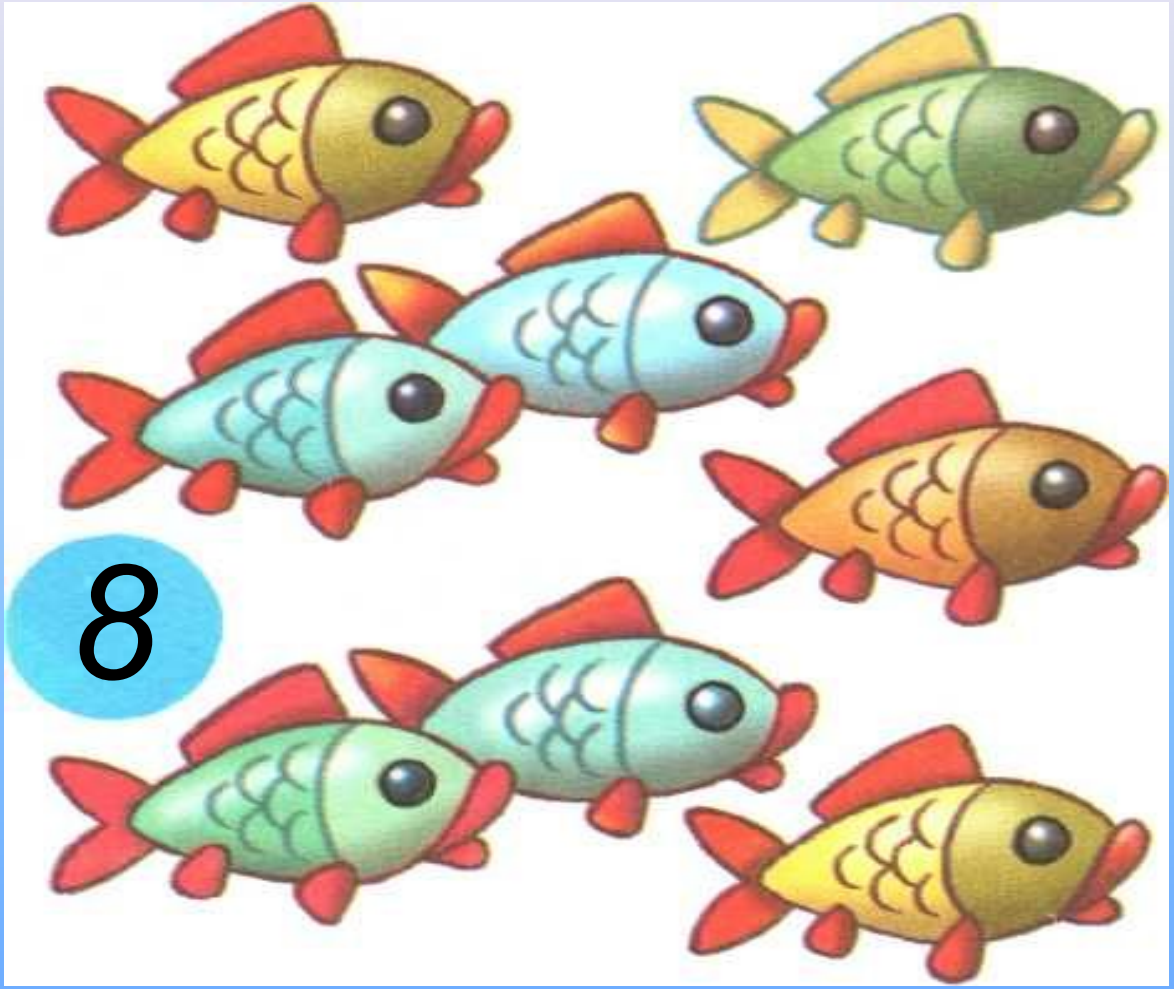
8

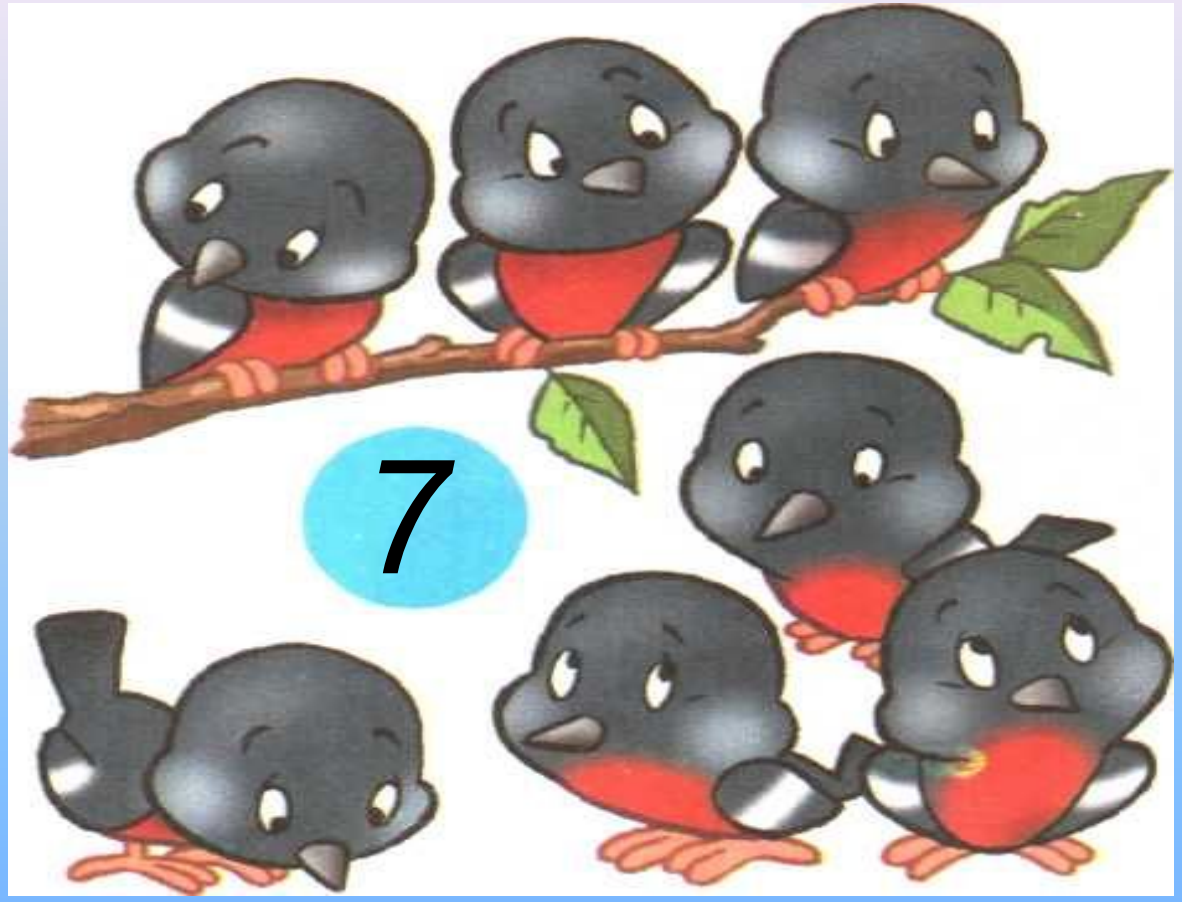
7

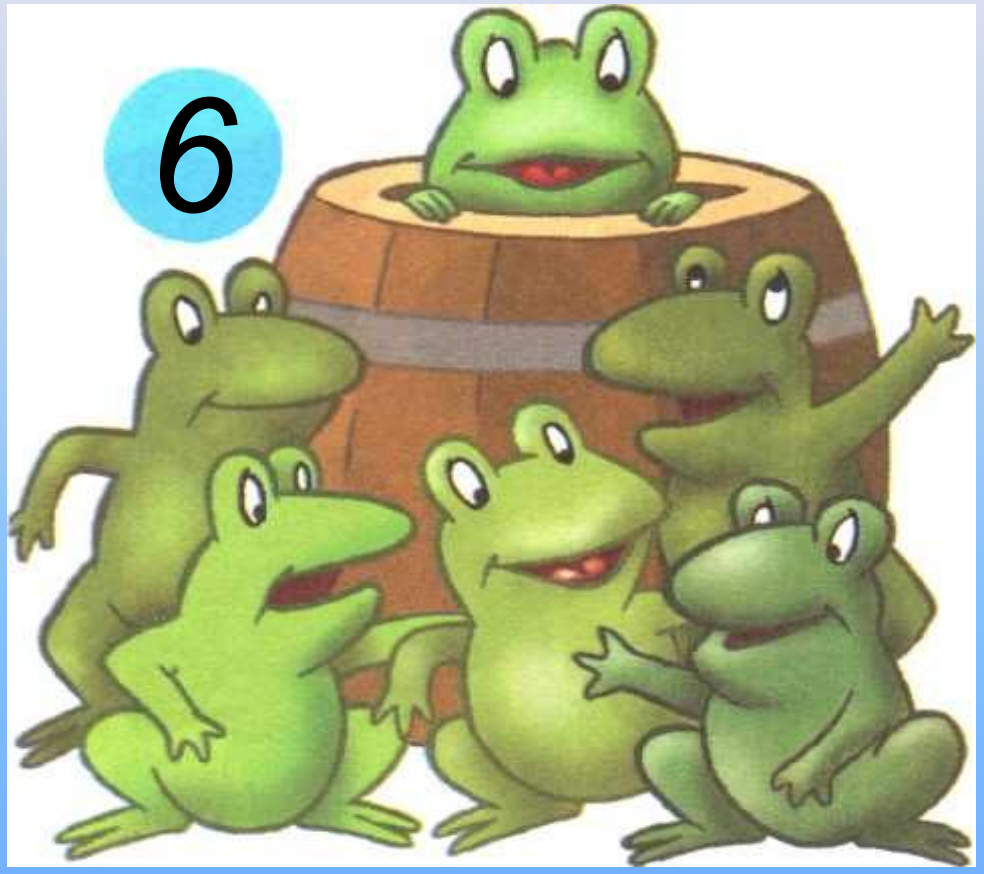
6

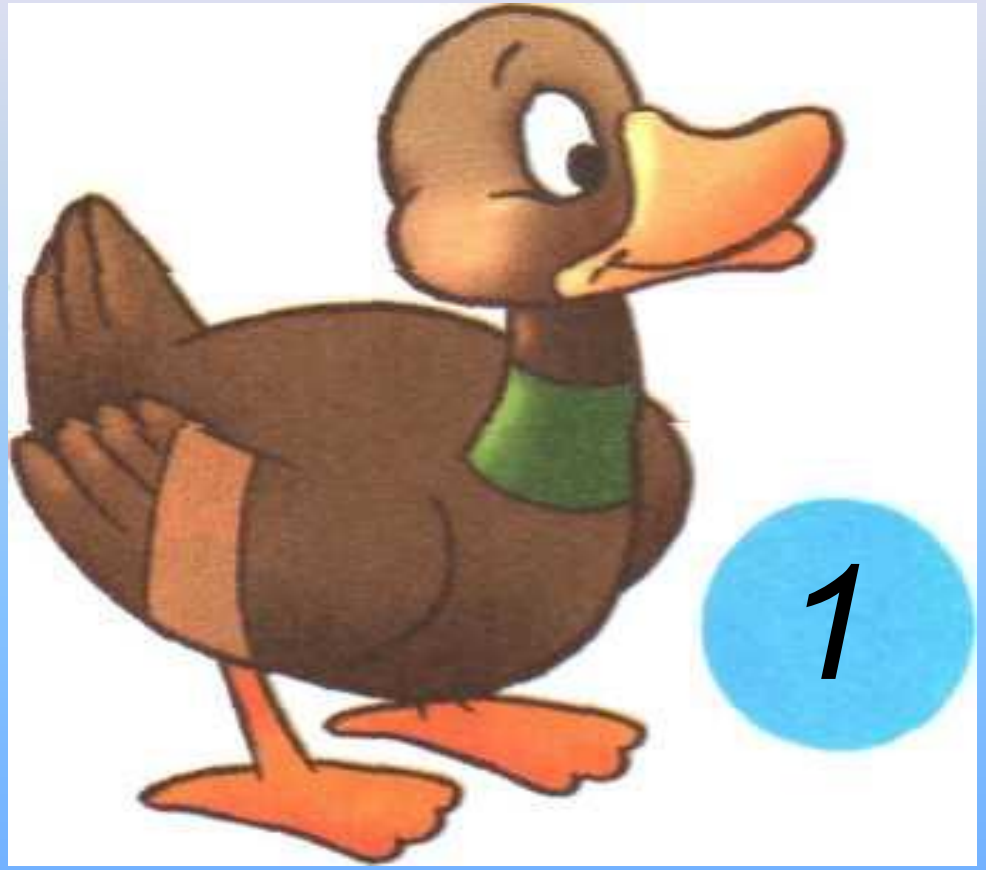
1

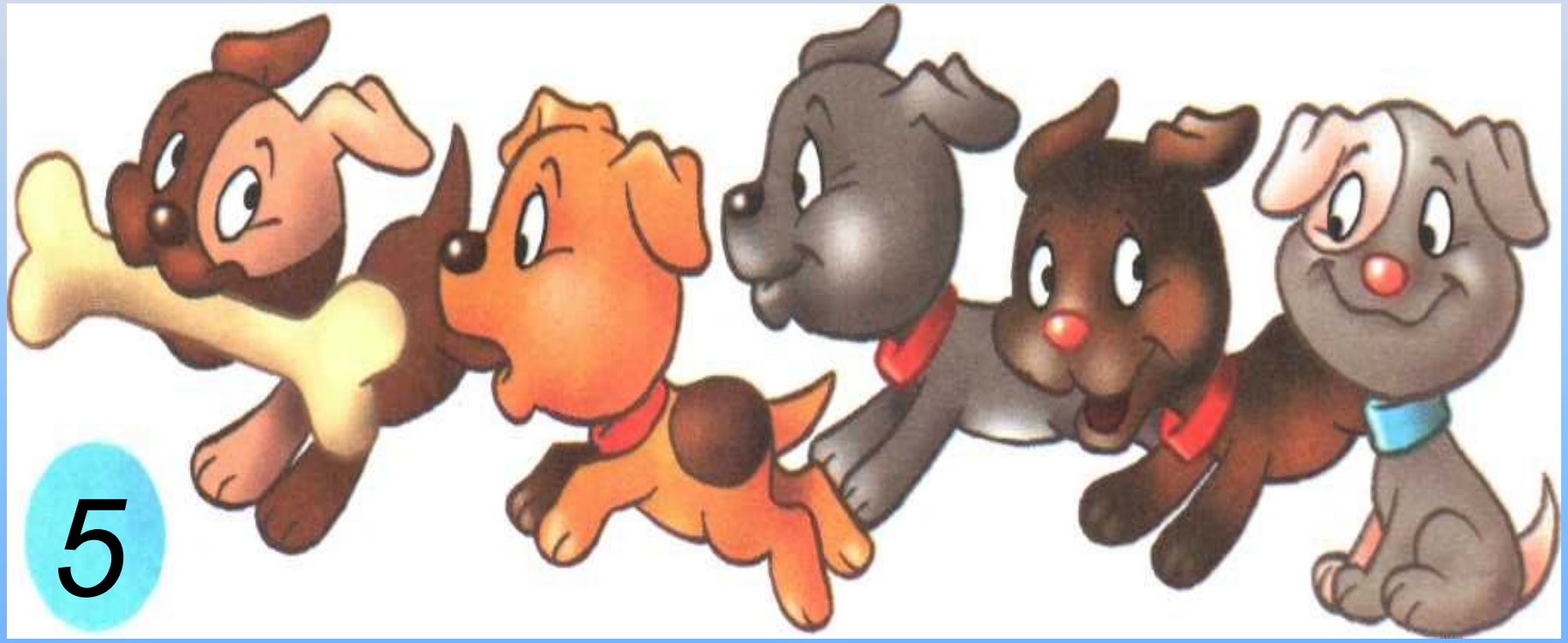
5

СРАВНИ

Покажи знаки: < > =

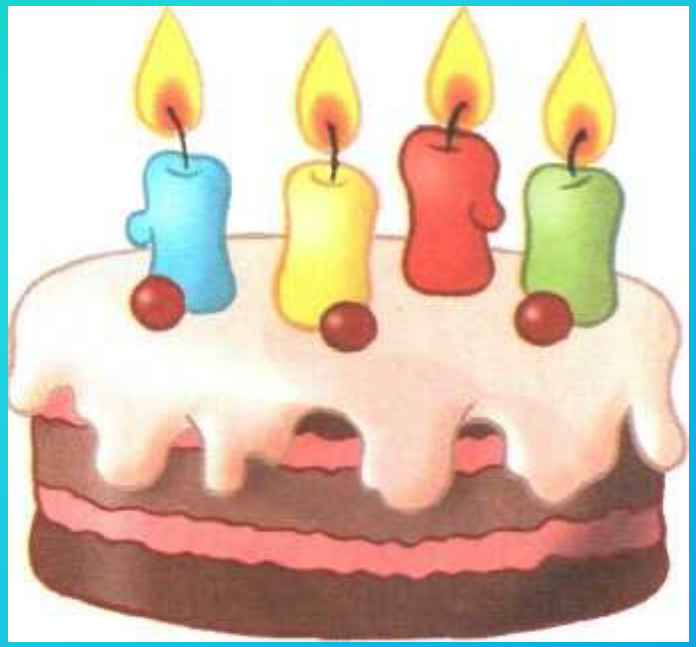

<

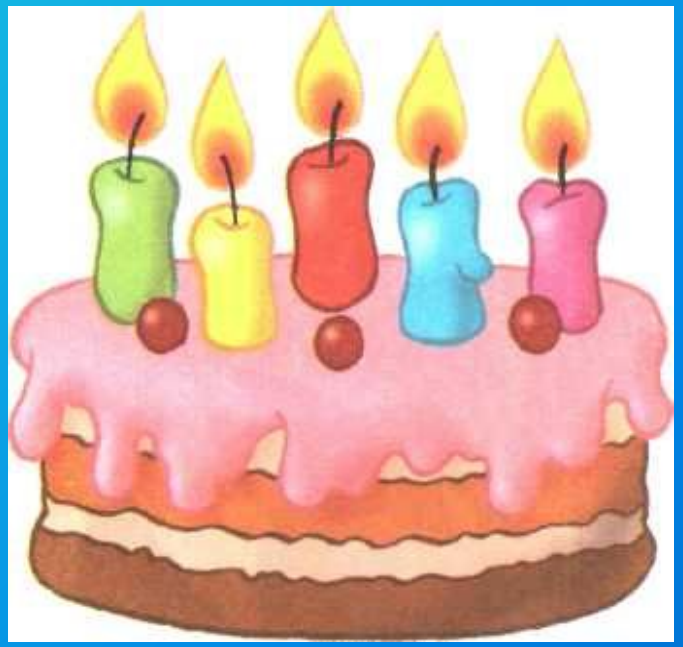

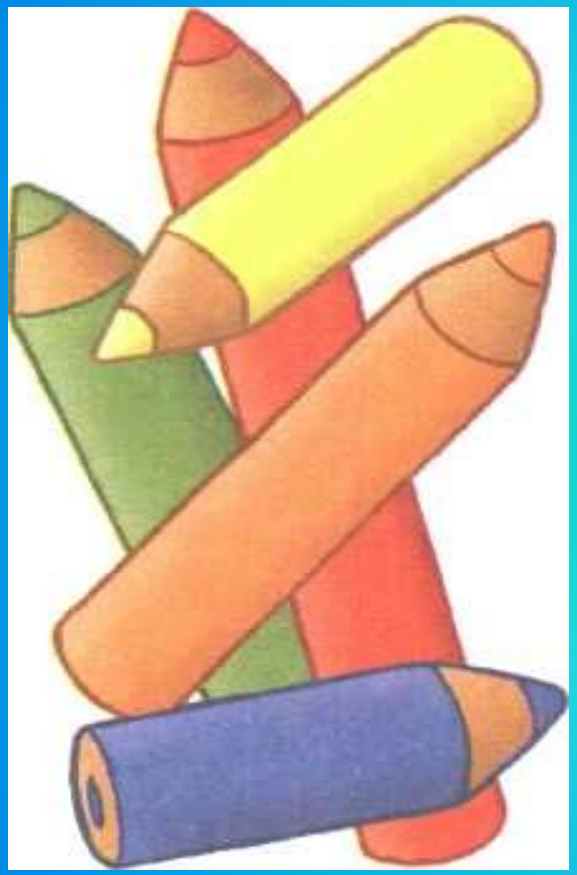

=

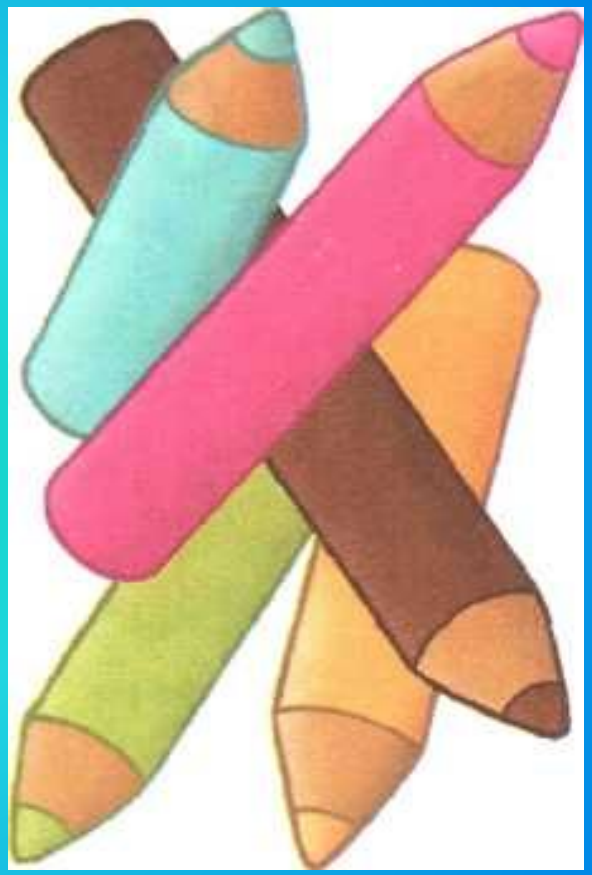

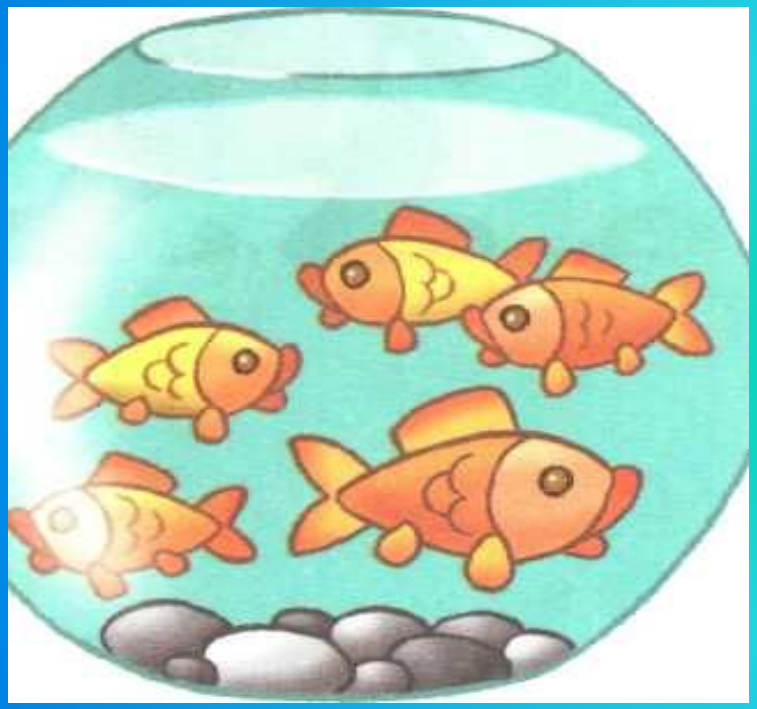

>

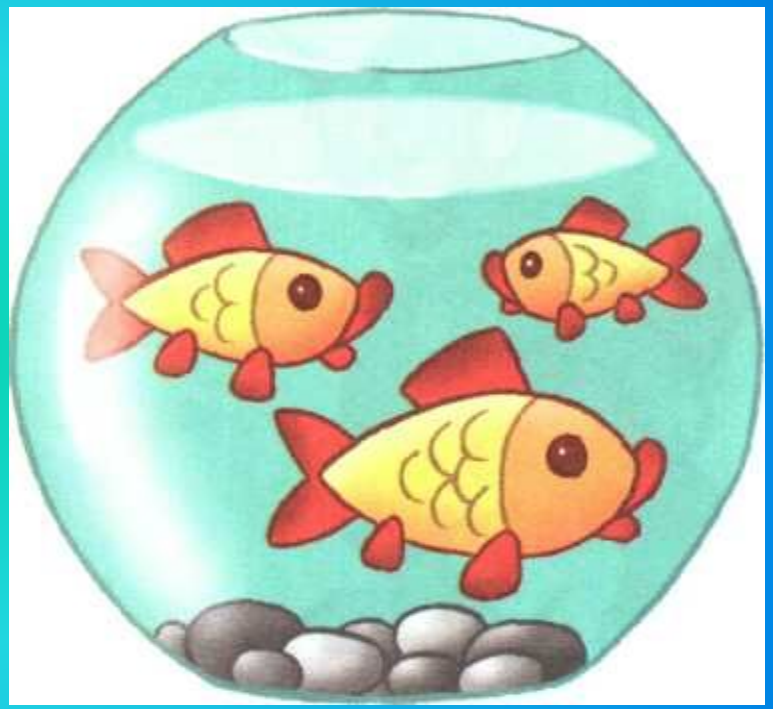

Состав чисел.

Сколько предметов нужно добавить, чтобы получилось данное число?

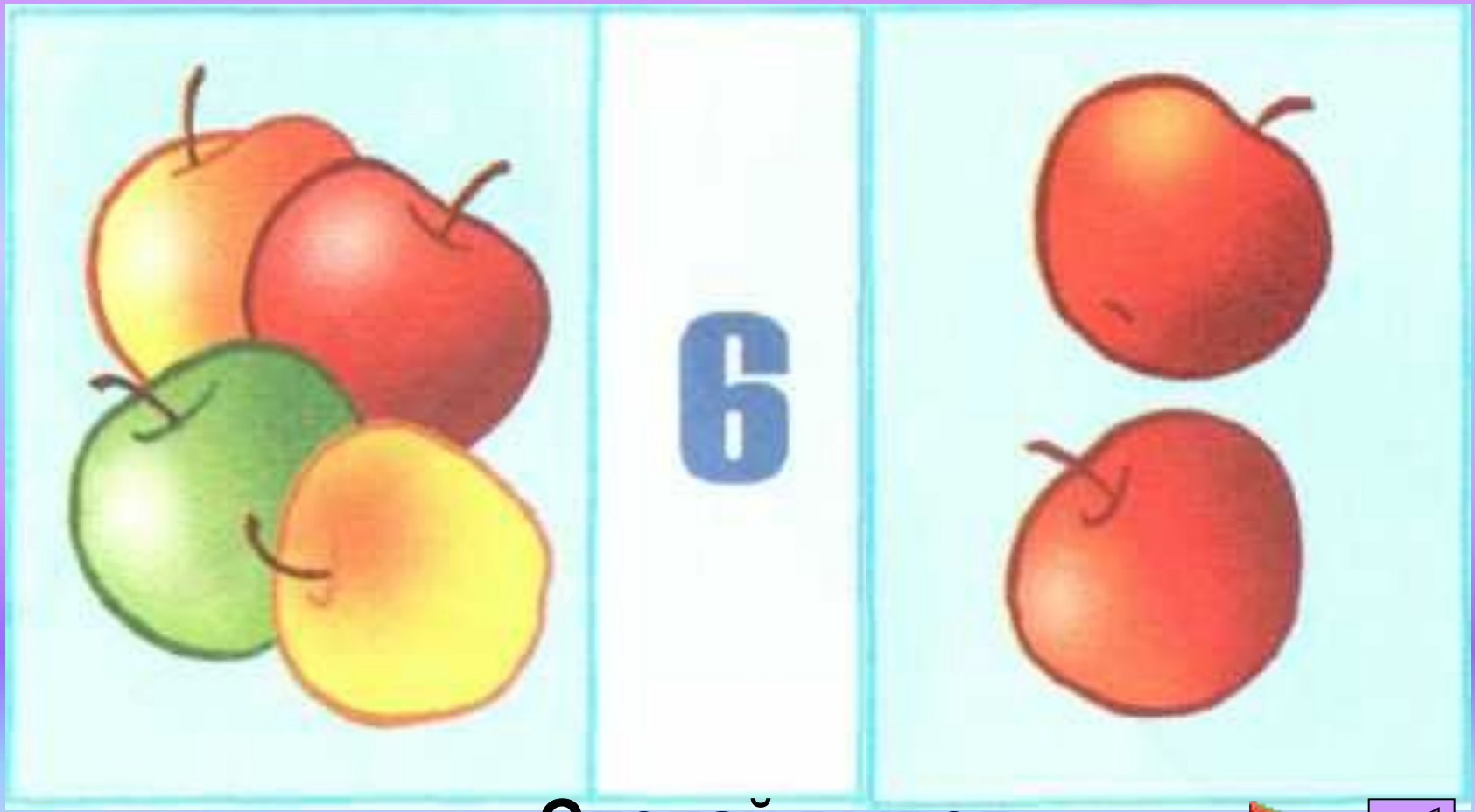

Сделай вывод

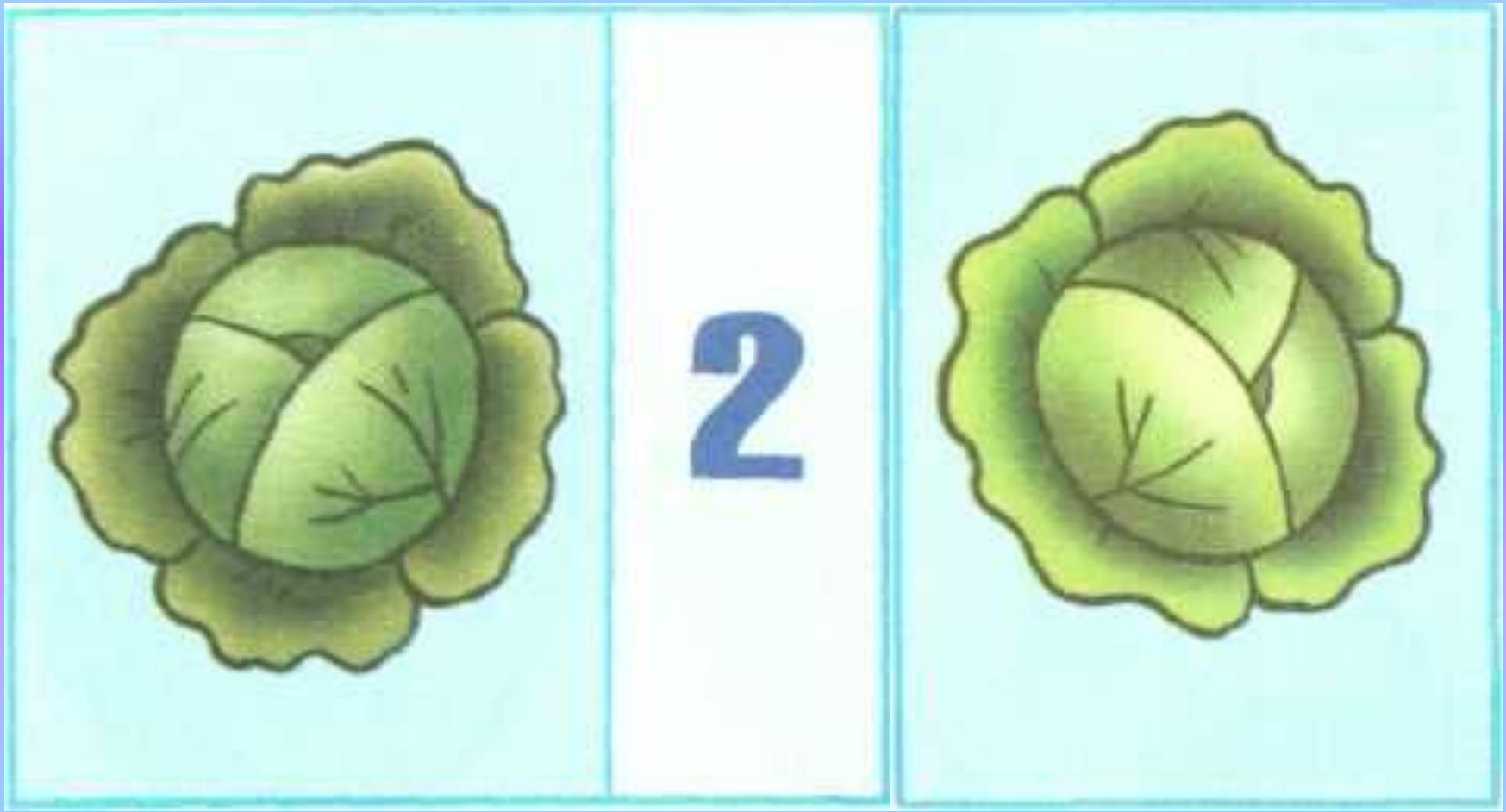
2

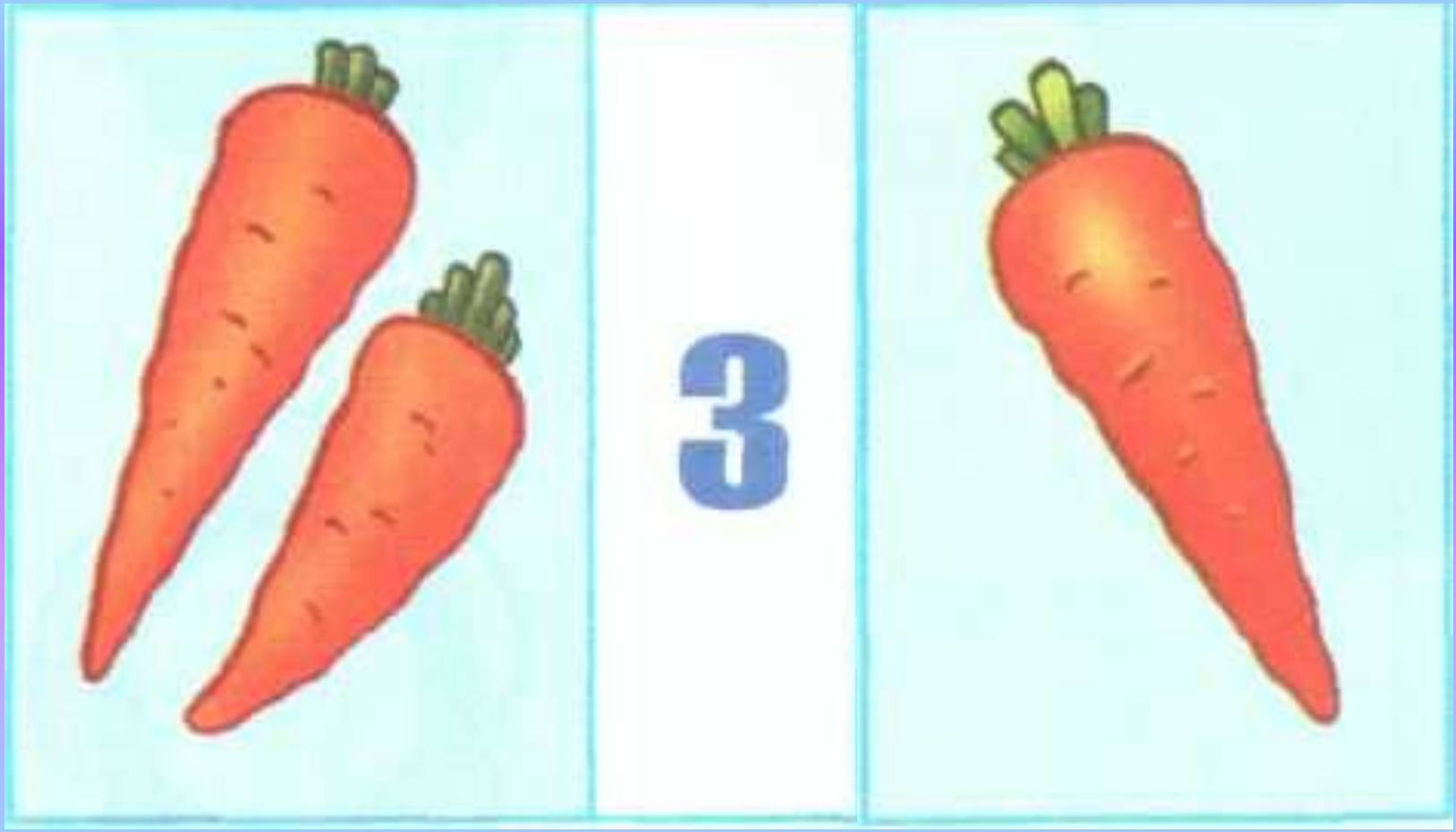
3

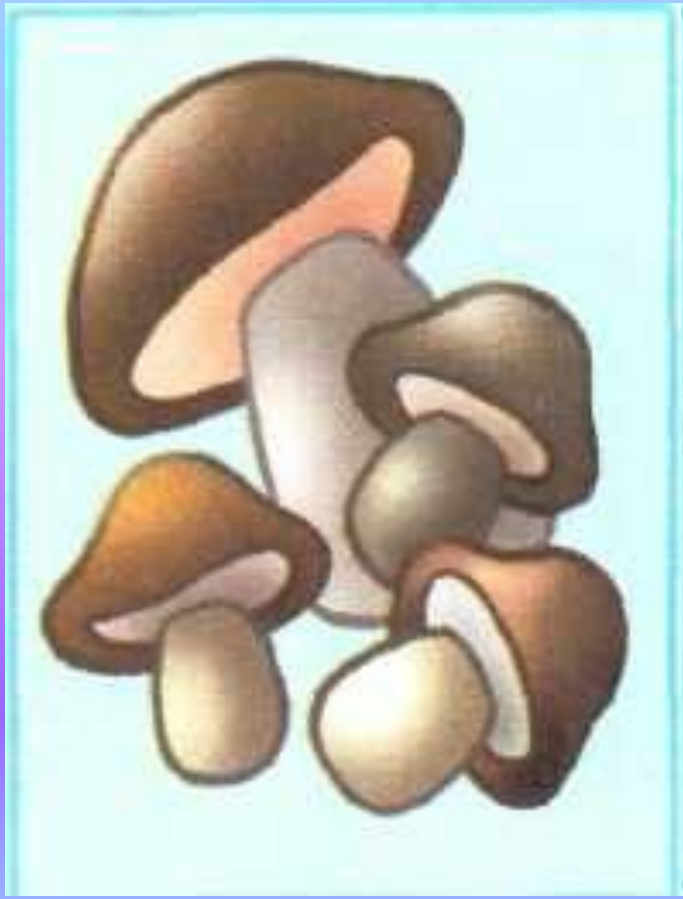

7

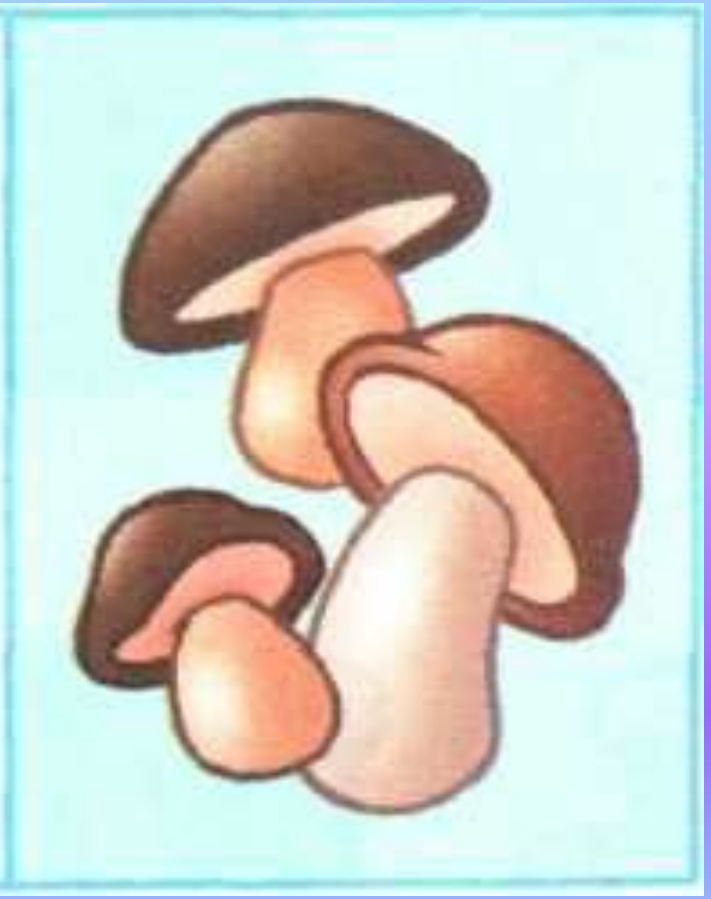

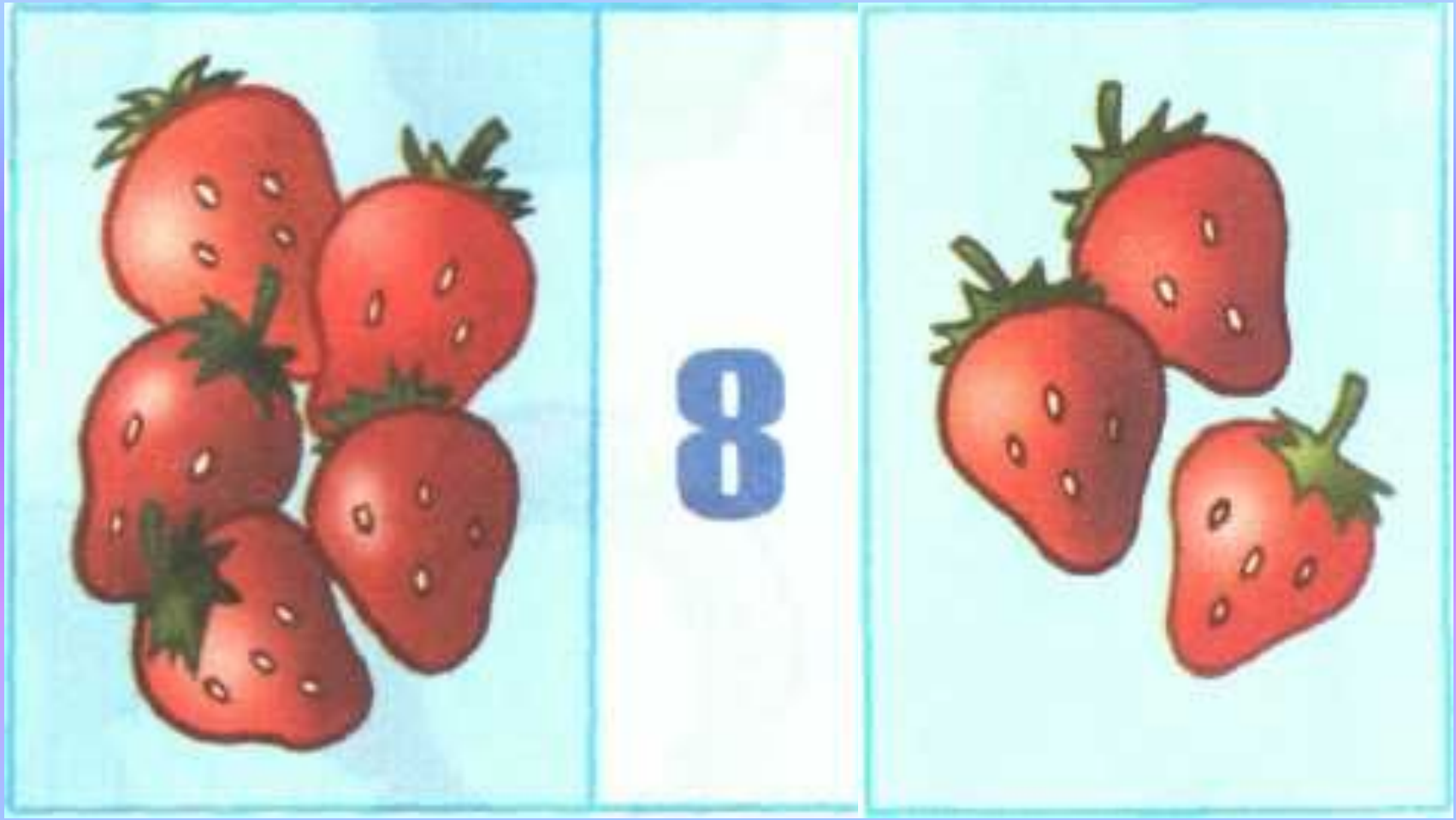
8

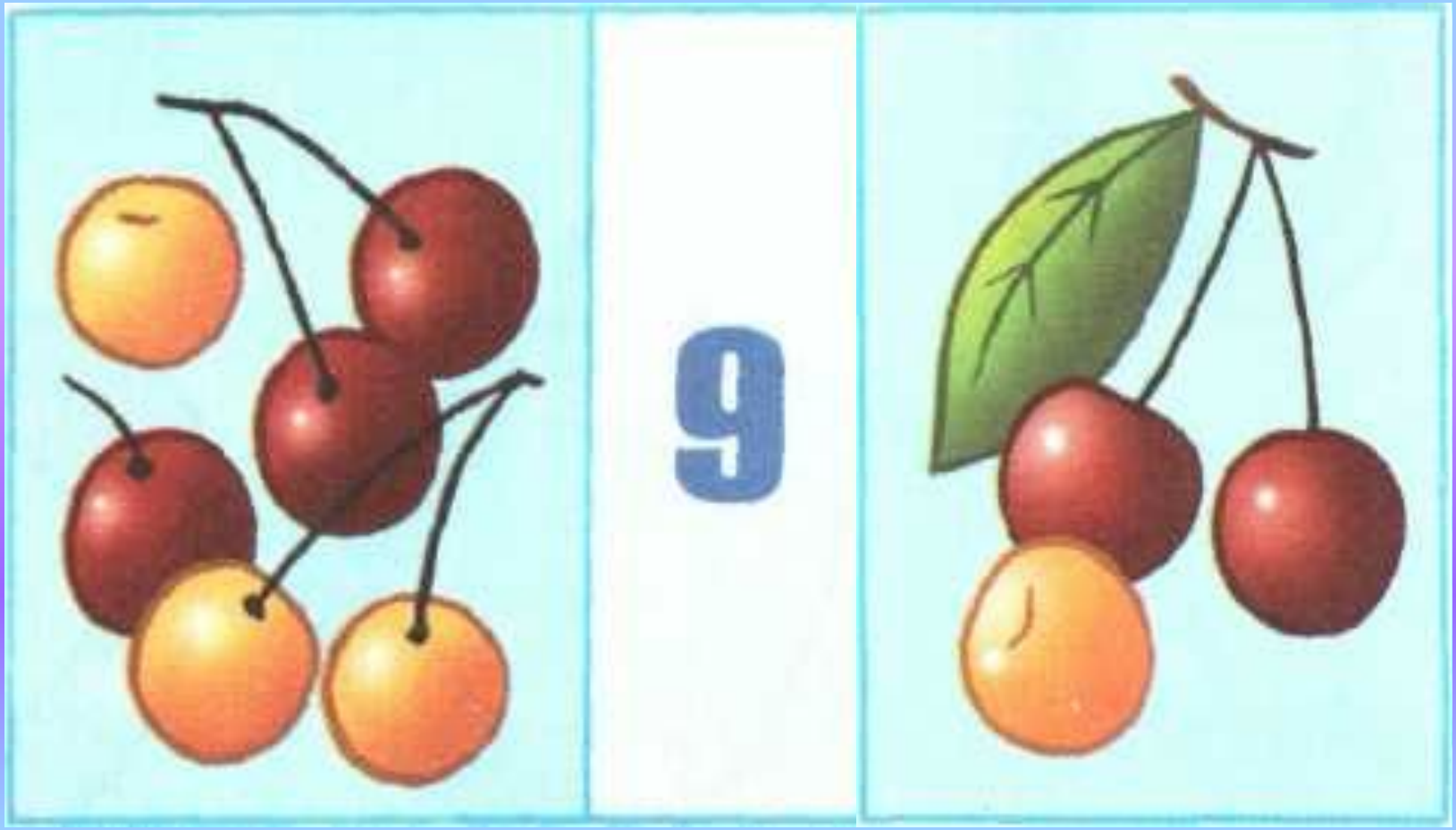
9

Составь пример по рисунку

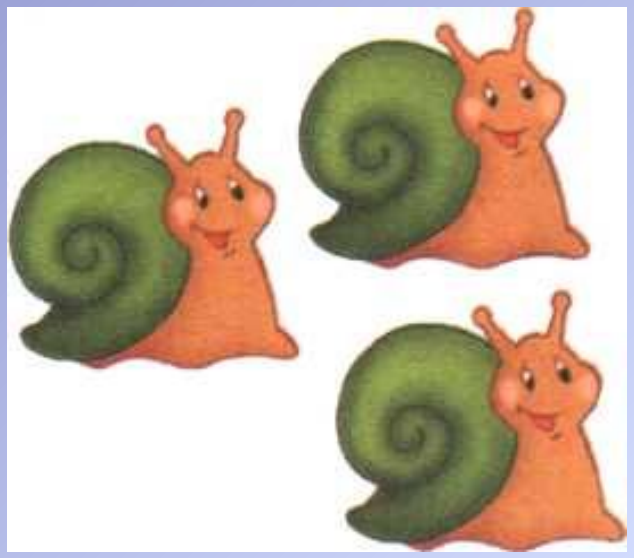

+

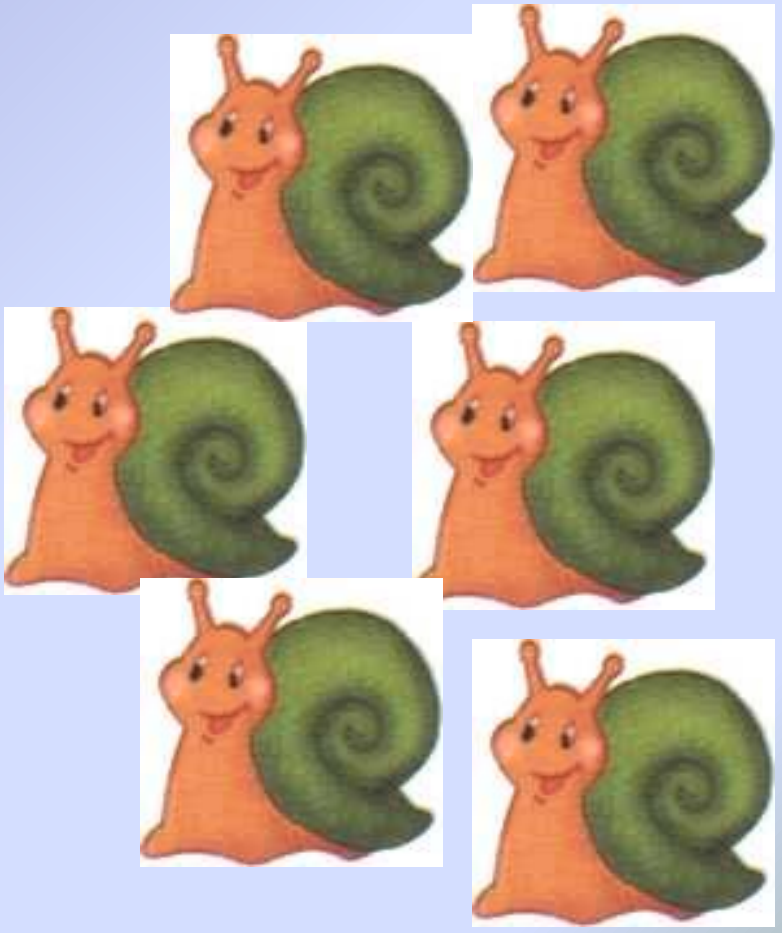

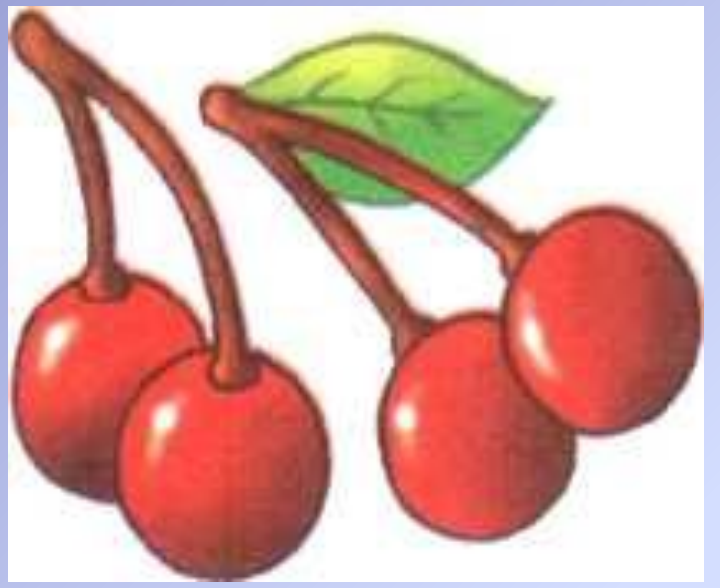

+

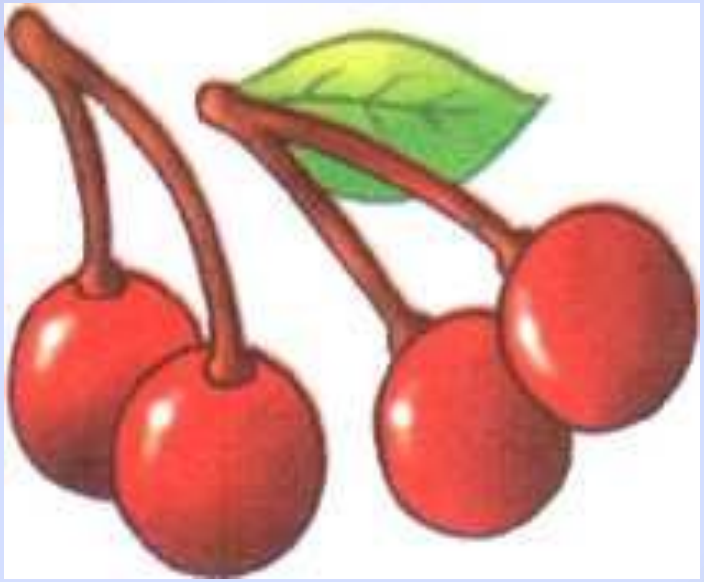

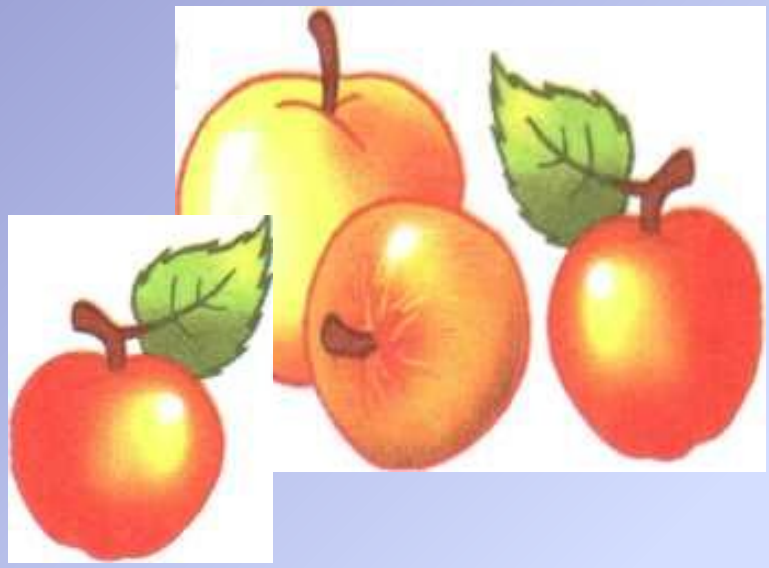

+

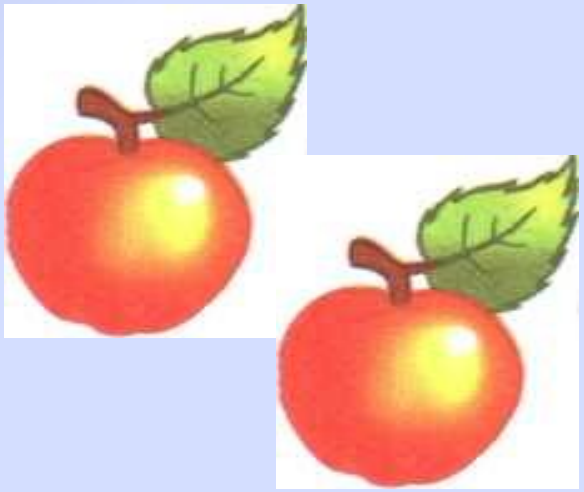

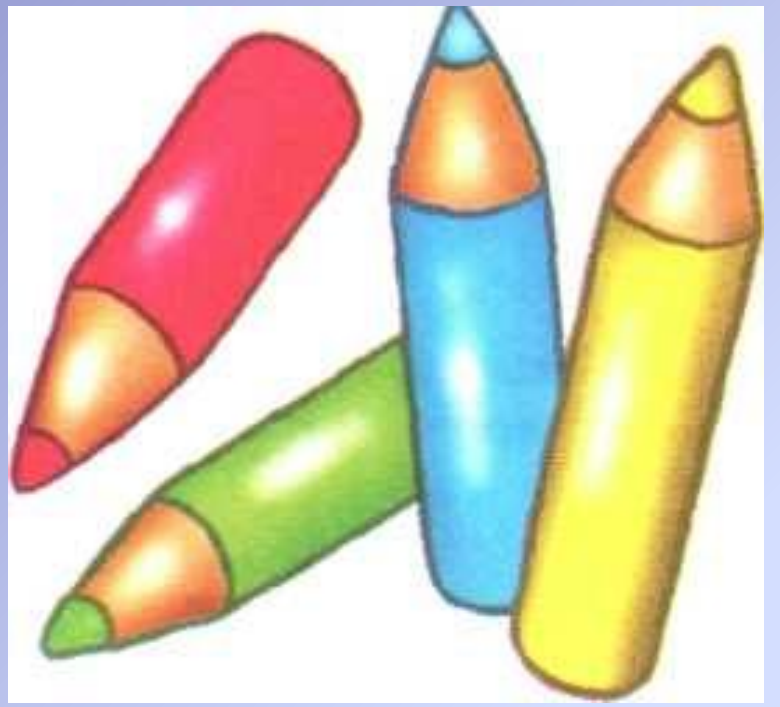

–

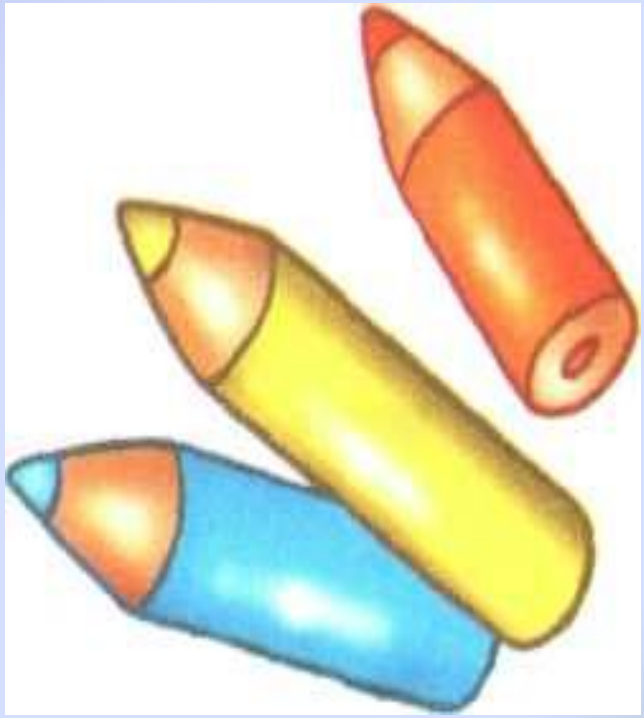

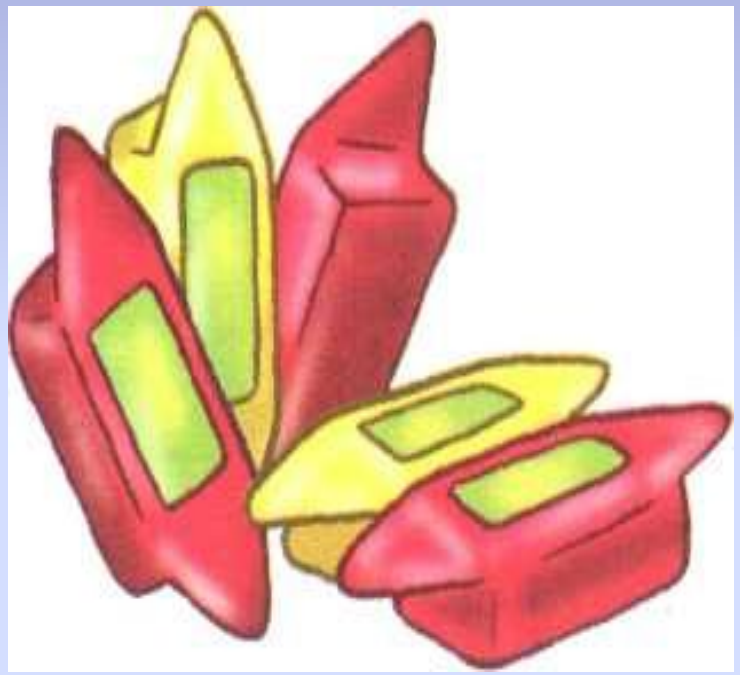

+

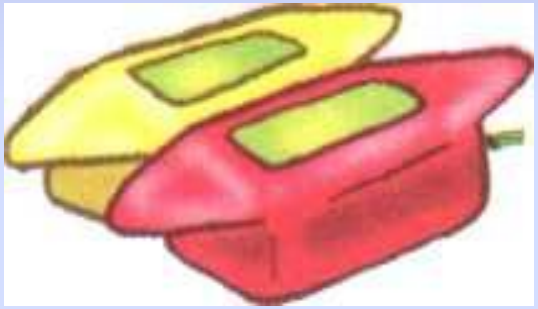

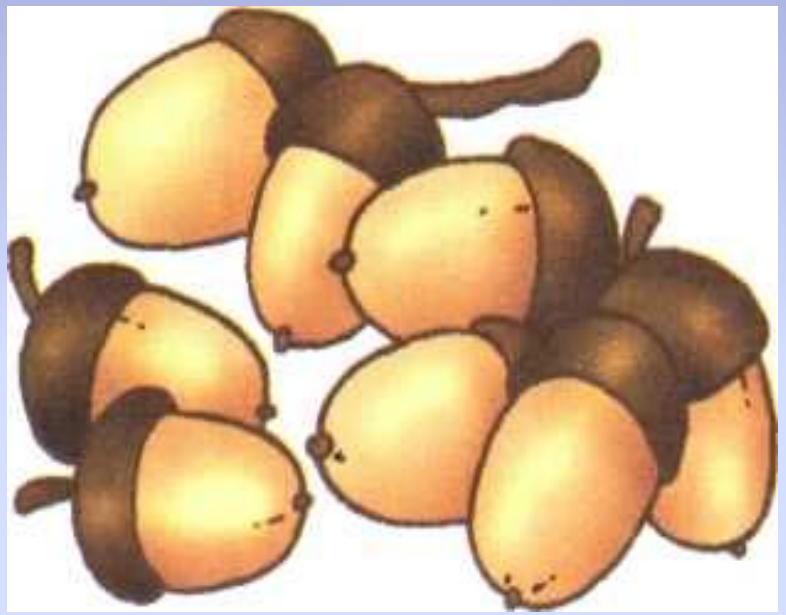

–

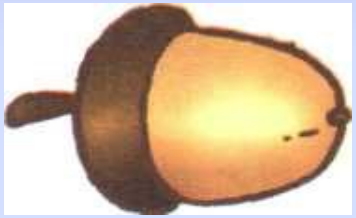

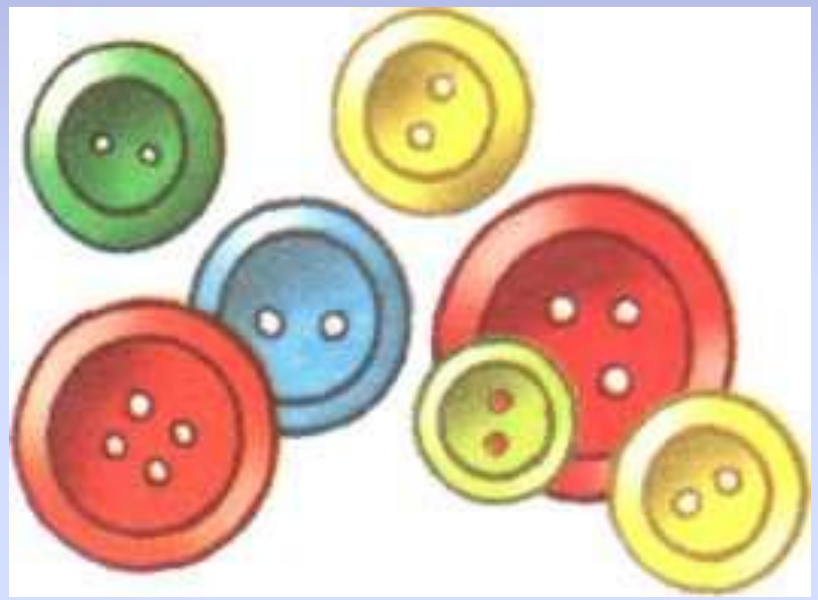

–

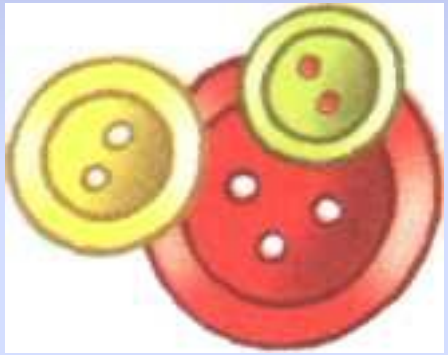

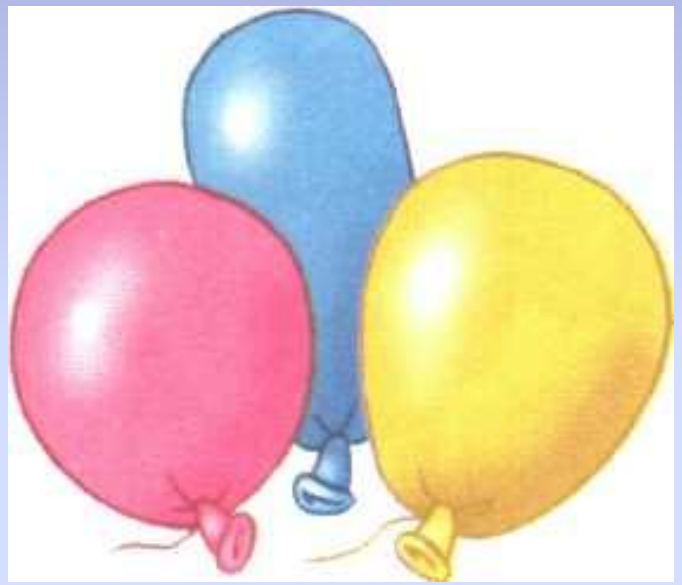

–

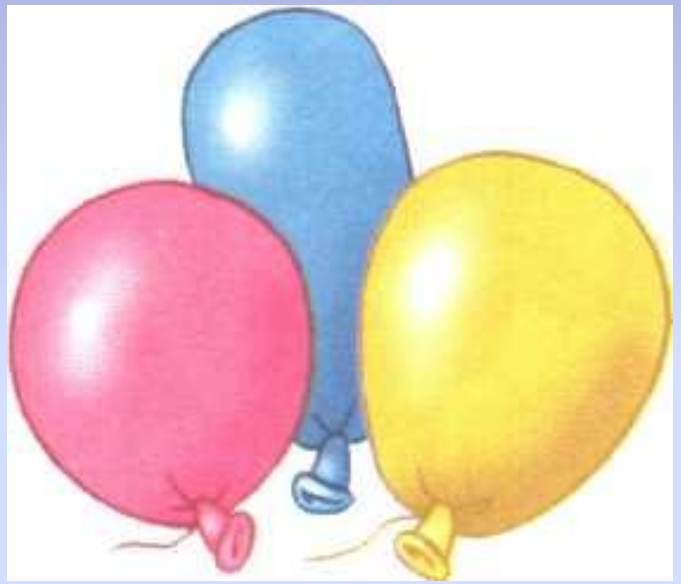

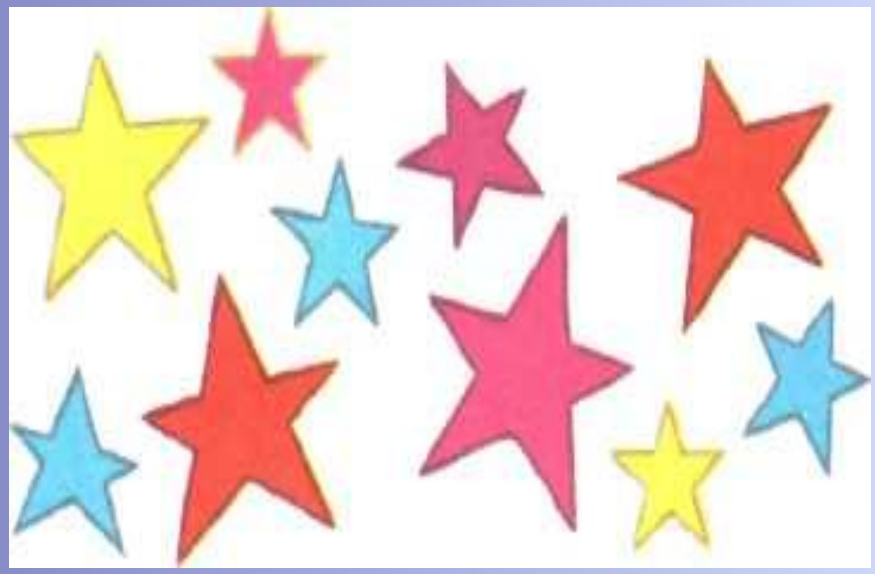

+

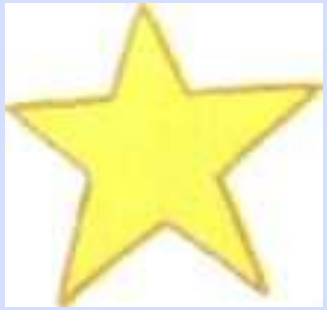

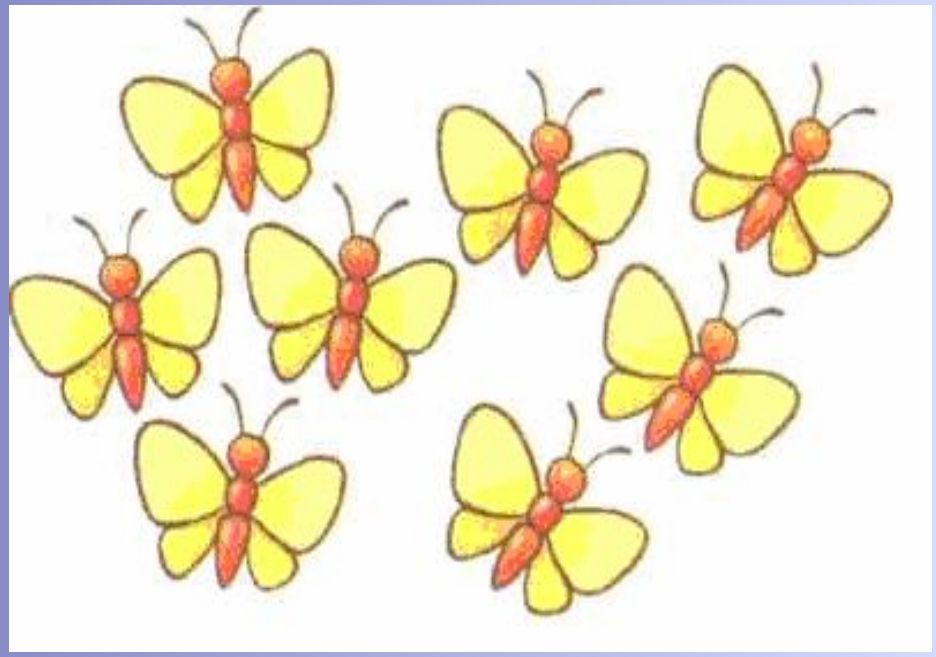

+

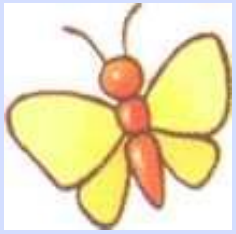

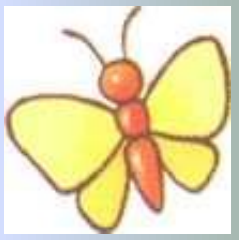

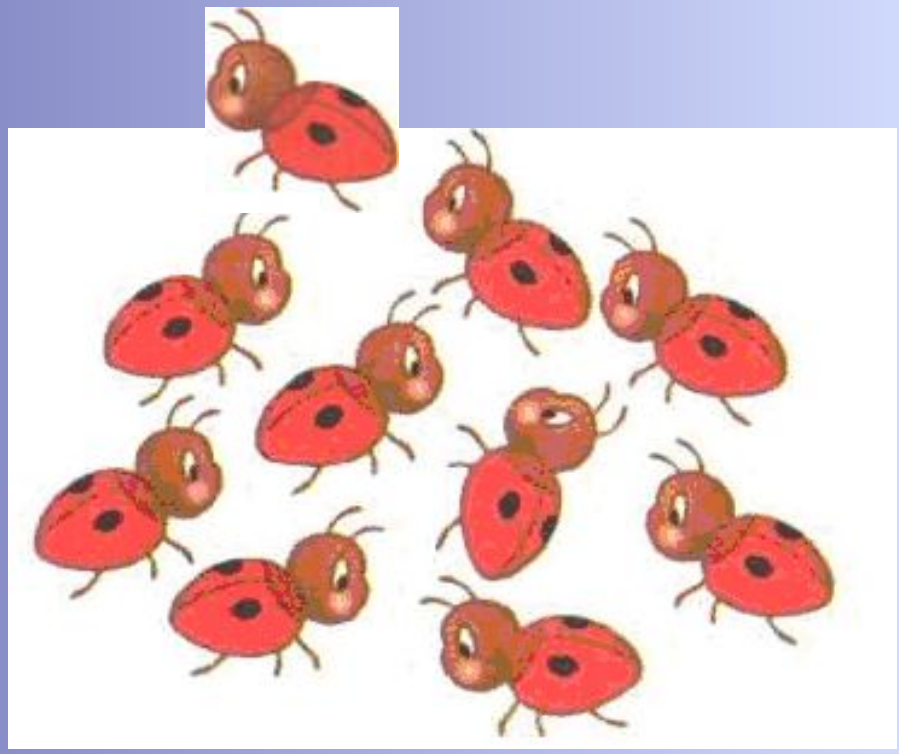

–

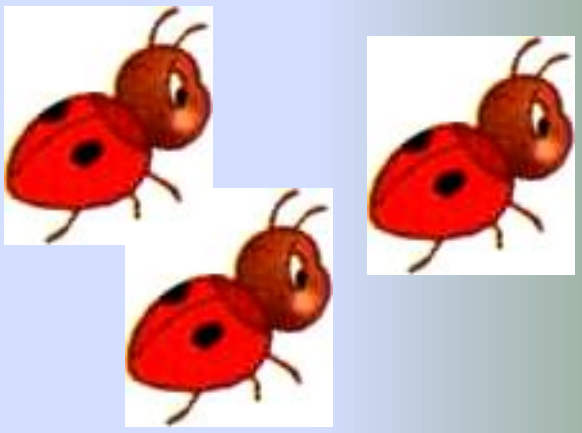

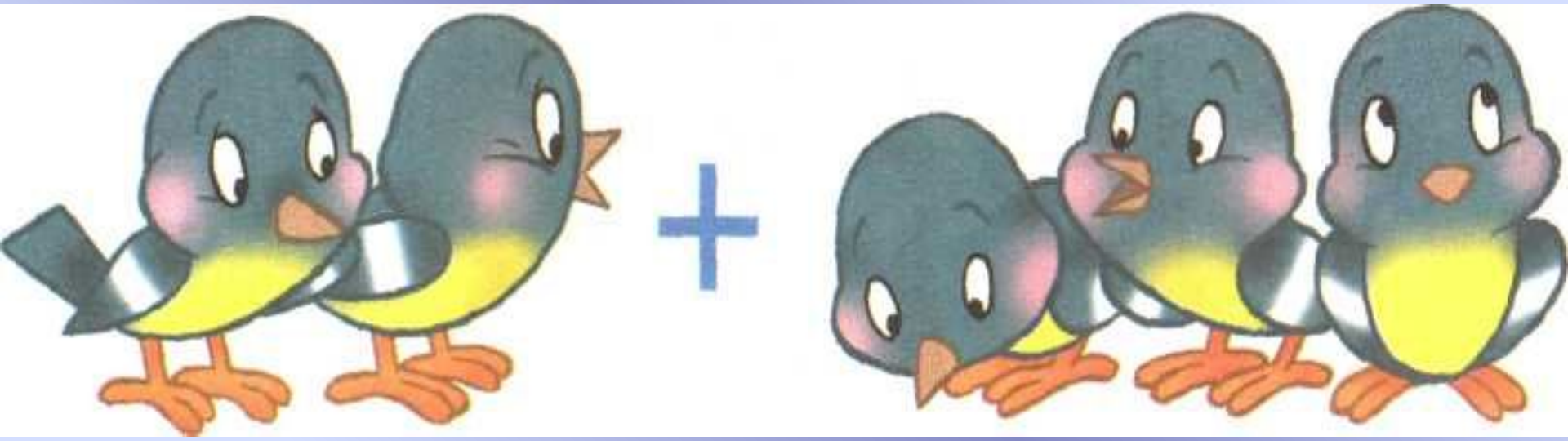

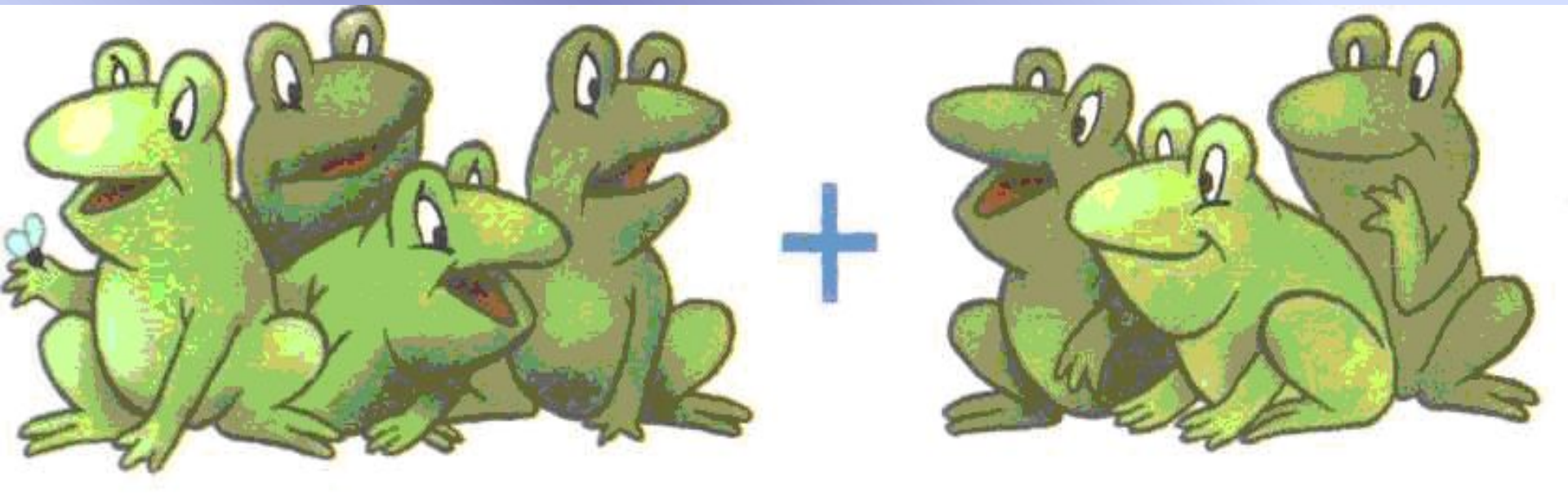

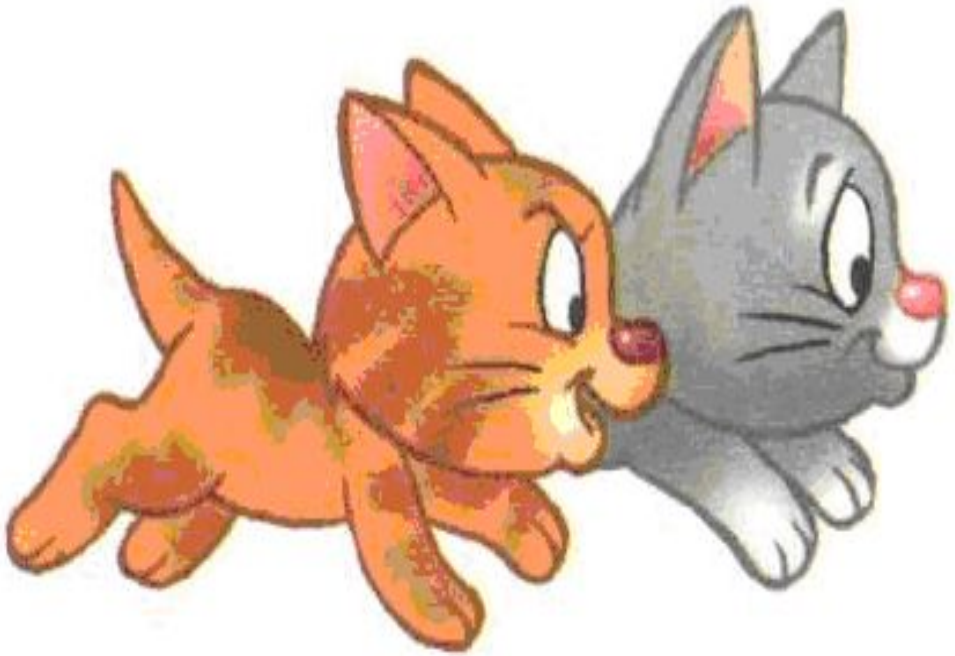

+

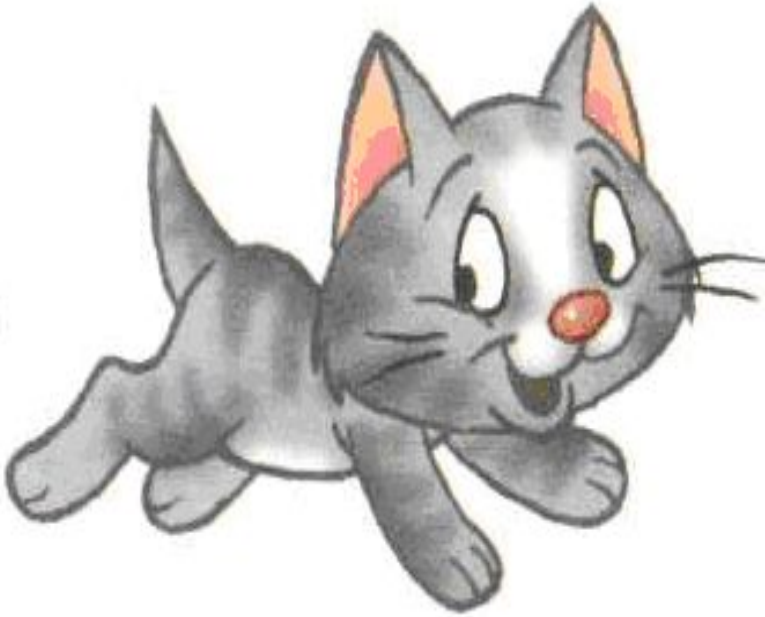

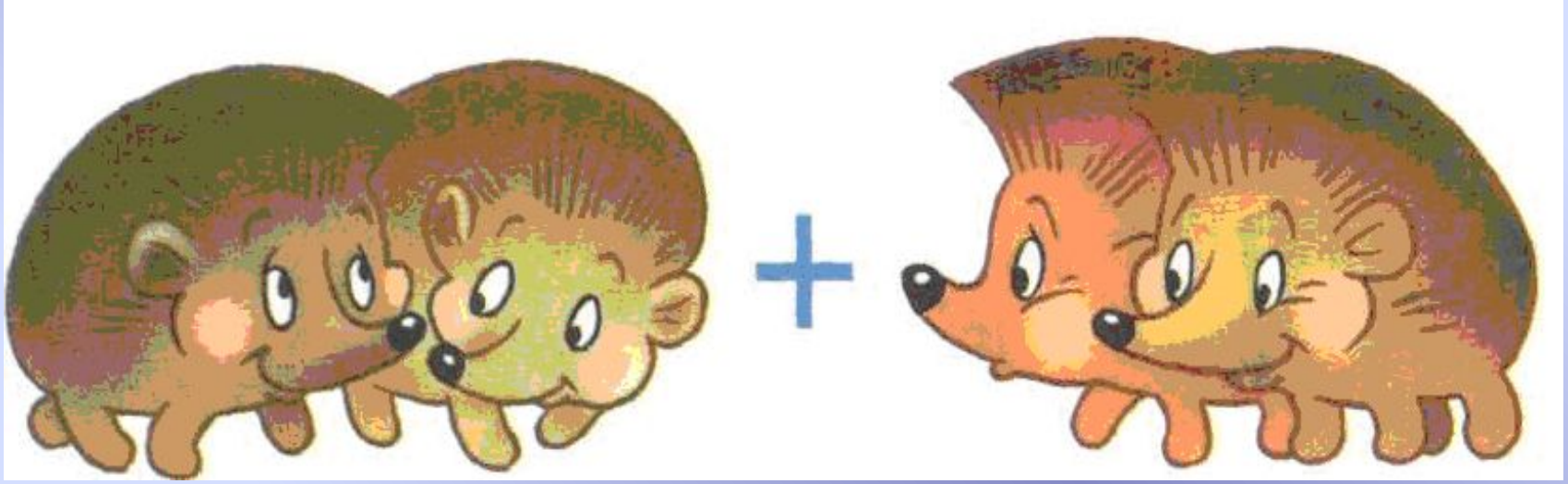

КТО ЕСТЬ КТО?

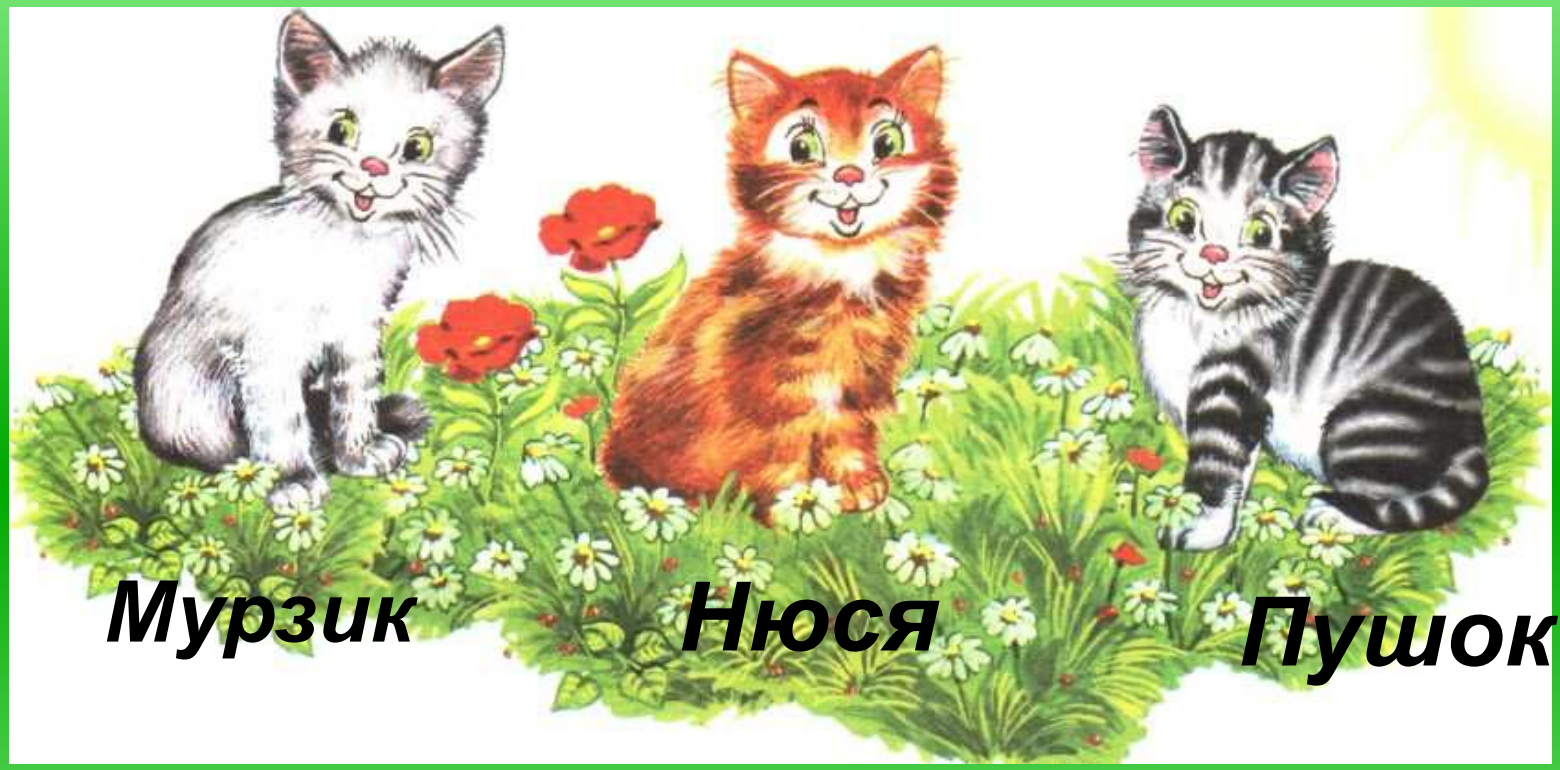

Это Нюся, Пушок и Мурзик.
Нюся и Мурзик не полосатые.
Справа от Нюси сидит Пушок.

КТО ЕСТЬ КТО?

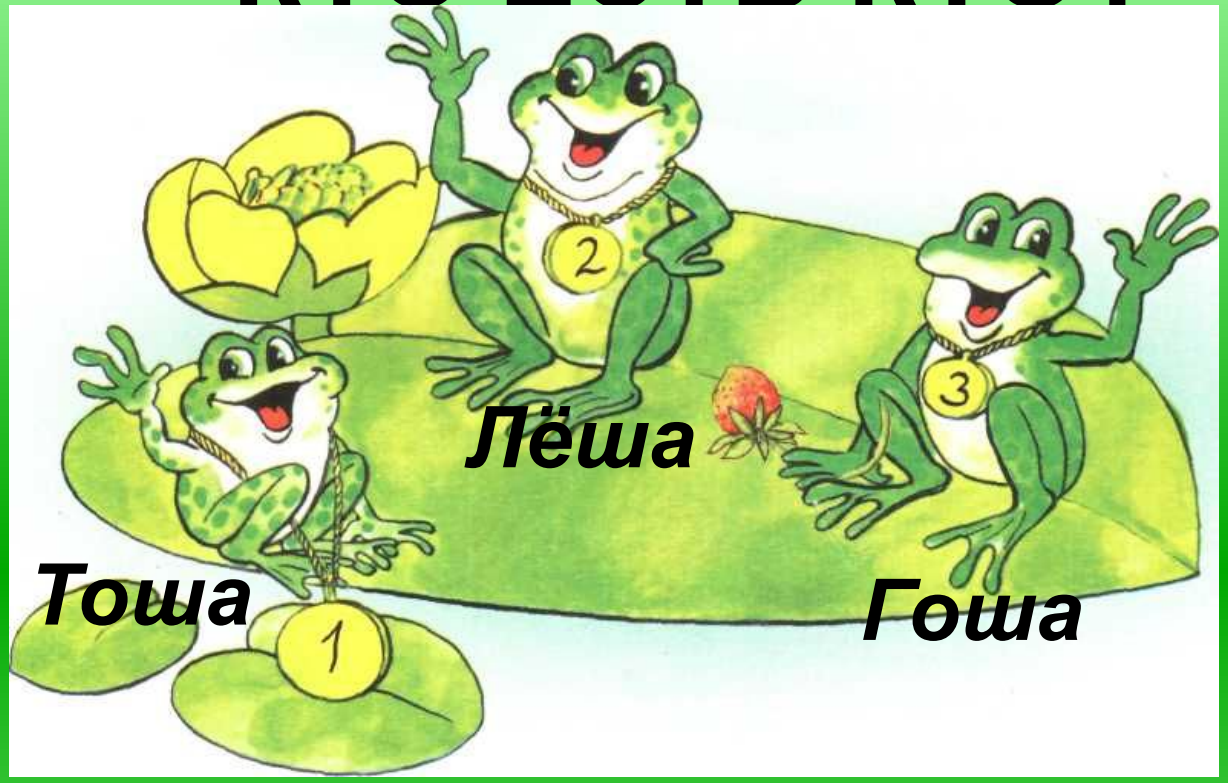

Лягушата Гоша, Тоша и Лёша –
победители соревнований.
Гоша очень любит землянику.
Любитель земляники проиграл Лёше.
А Тоша прыгнул лучше, чем Лёша.

КТО ЕСТЬ КТО?

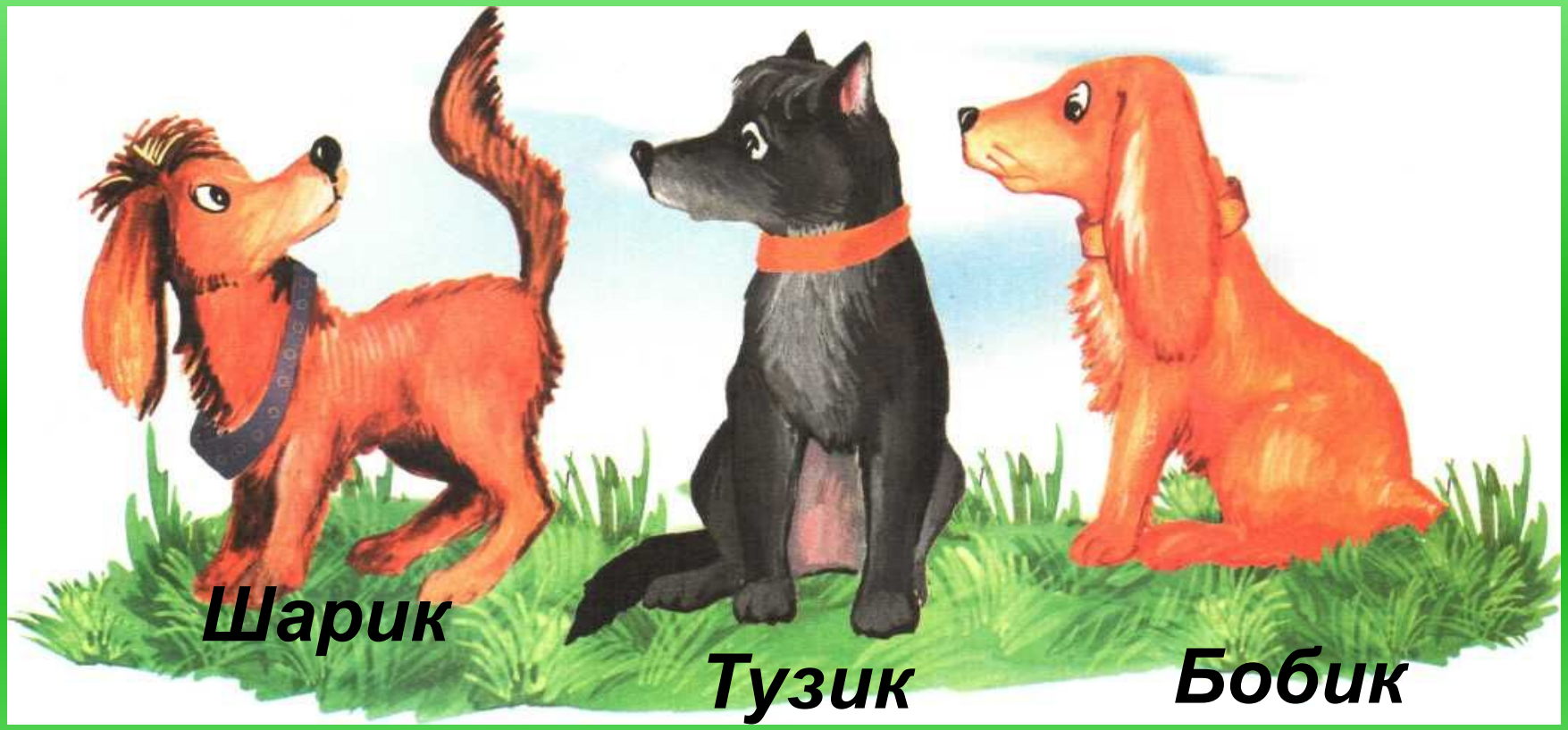

Трёх щенков назвали Бобик, Шарик и Тузик.
У Бобика длинные уши. У Шарика длинный хвост.
А Тузик сидит в середине.

КТО ЕСТЬ КТО?

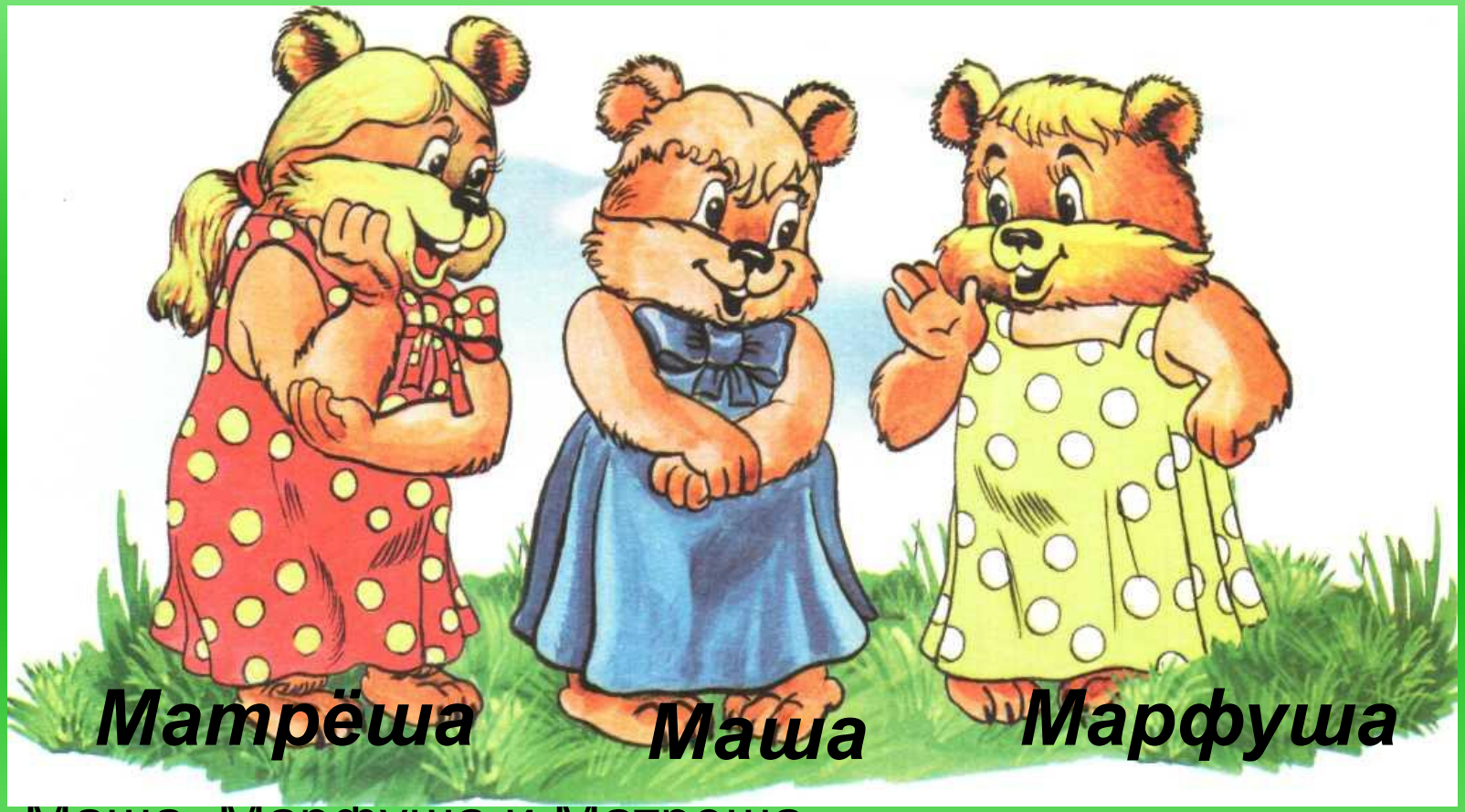

Это Маша, Марфуша и Матреша.
Маша с бантиком.
У Матрёши платье в горошек.
А слева от Марфуши стоит Маша.

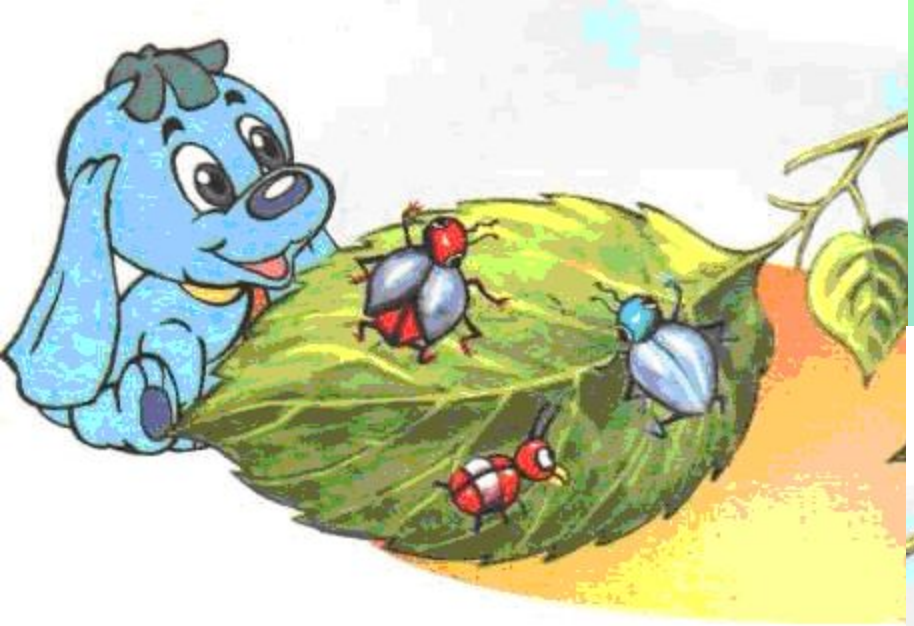

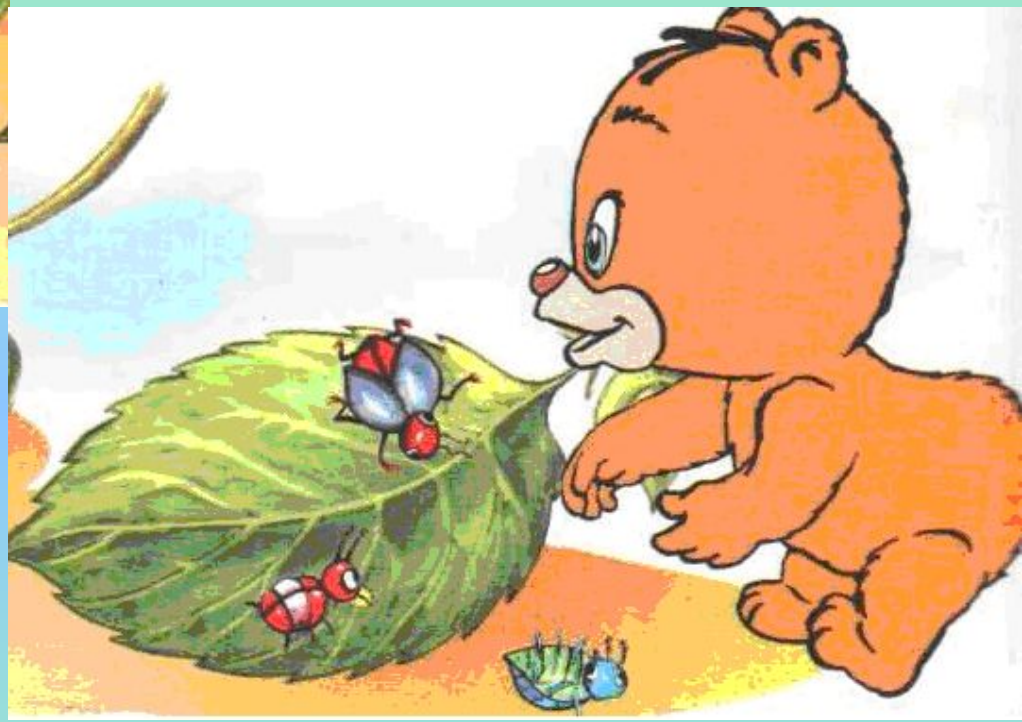

Сколько букашек на листе?

Что произошло?

Сколько осталось?

Решение: 3 – 1 = 2

Ответ: осталось 2 букашки.

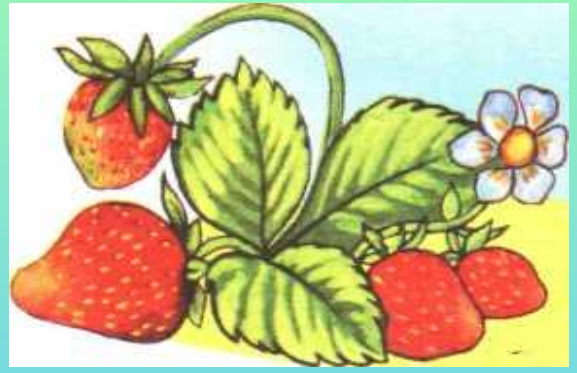

Сколько земляничек?

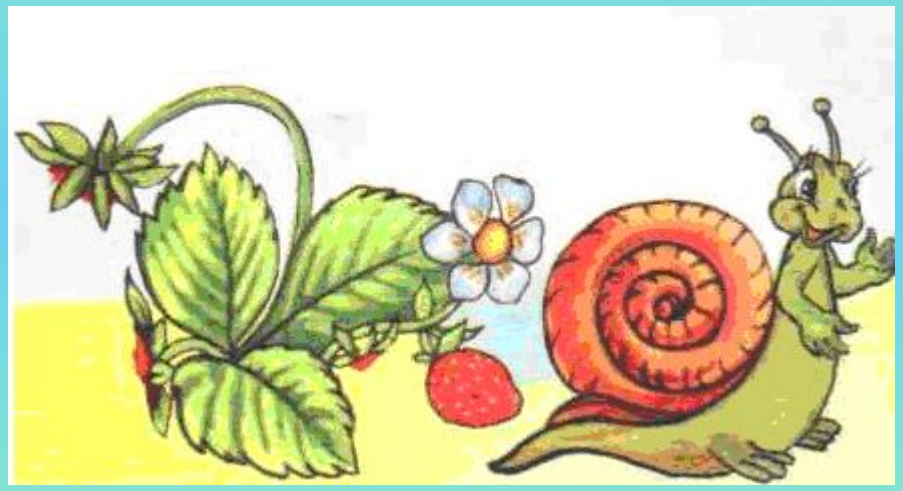

Сколько ягод съела улитка?

Сколько осталось?

Решение: 4 – 3 = 1

Ответ: осталась 1 ягодка.

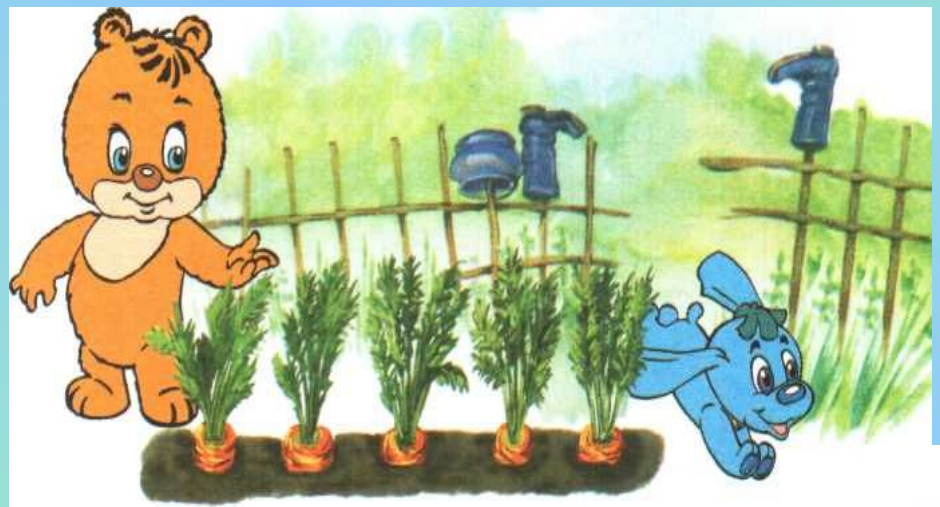

Сколько морковок?

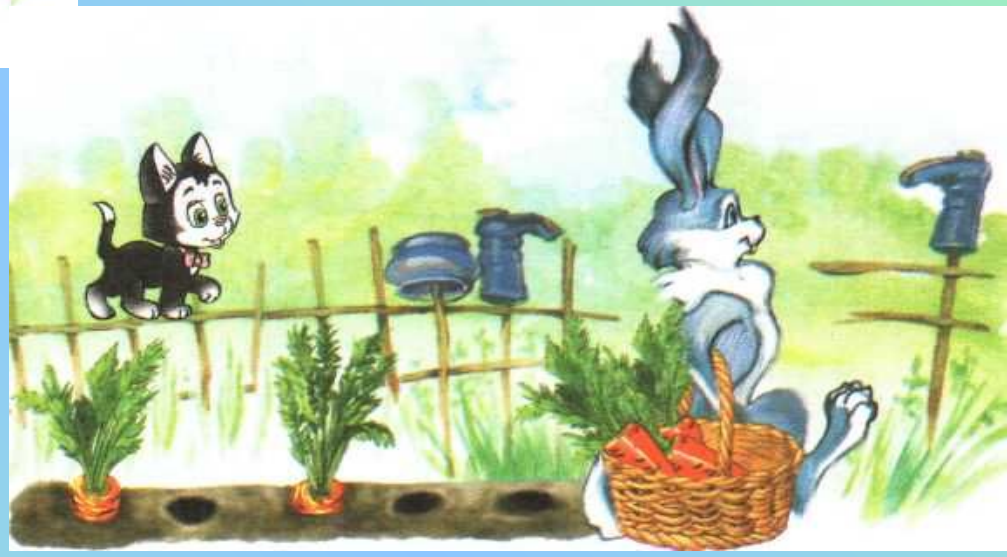

Что произошло ?

Сколько осталось?

Решение: 5 – 3 = 2

Ответ: осталось 2 морковки.

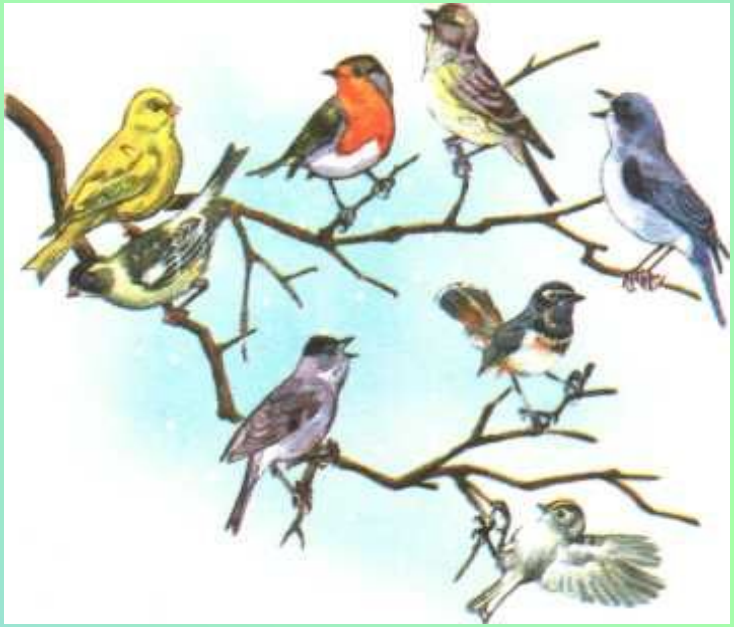

Сколько птичек ?

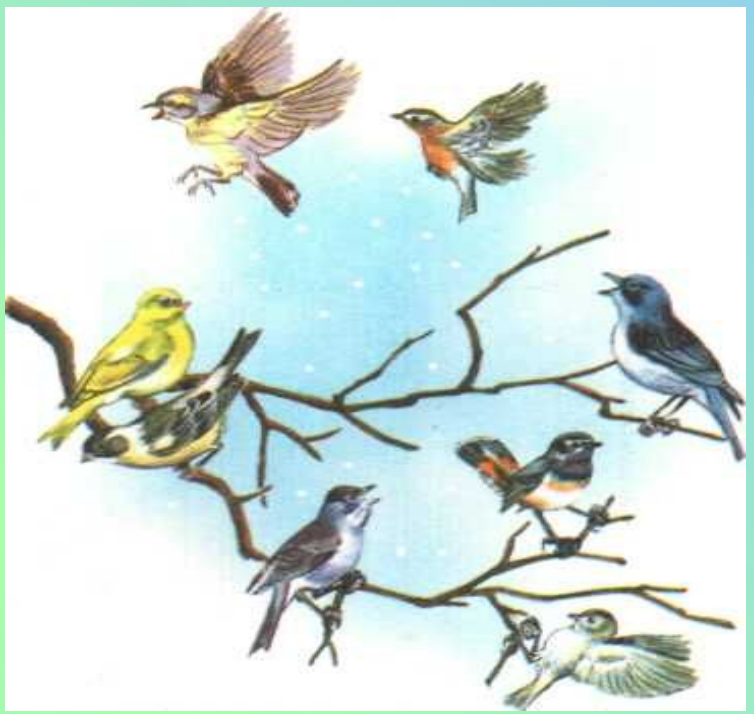

Что произошло?

Сколько осталось?

Решение: 8 – 2 = 6

Ответ: осталось 6 птичек.

На сколько?

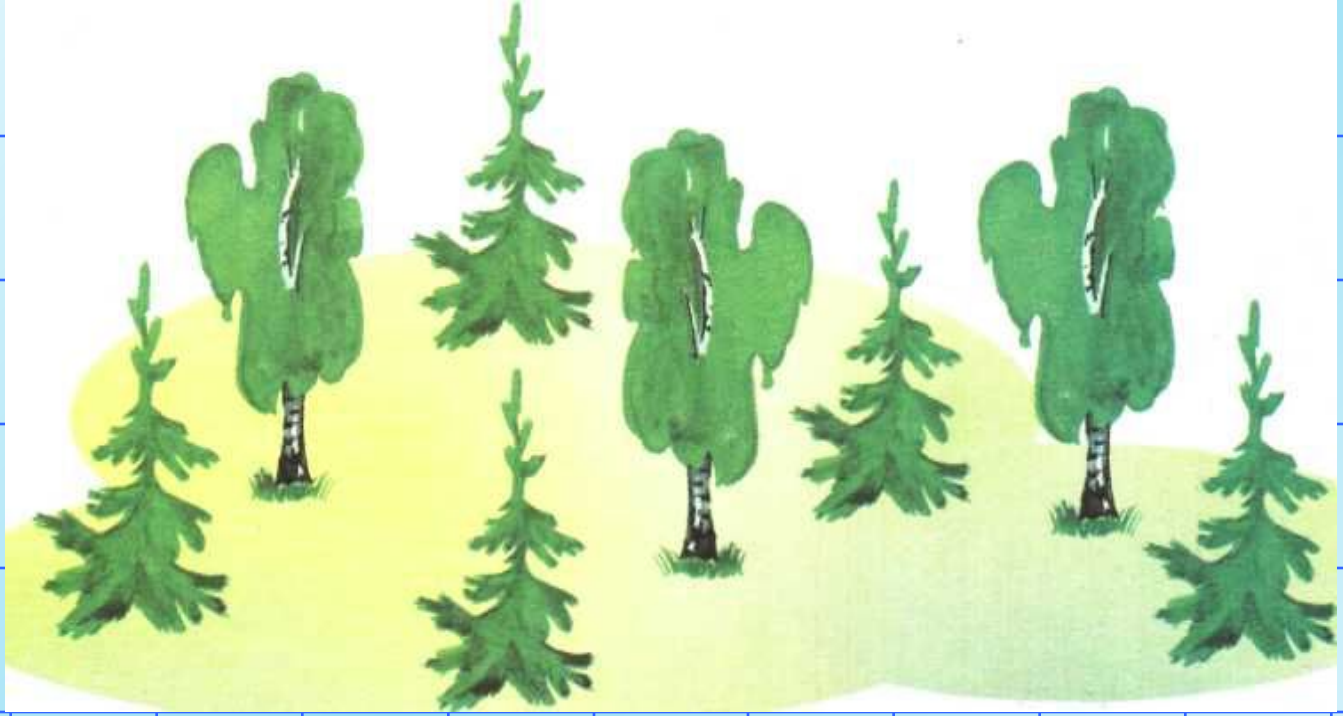

- Чего больше - ёлок или берёз?
- На сколько ёлок больше, чем берез?

Решение: $5 - 3 = 2$

Ответ: ёлок на 2 больше, чем берёз.

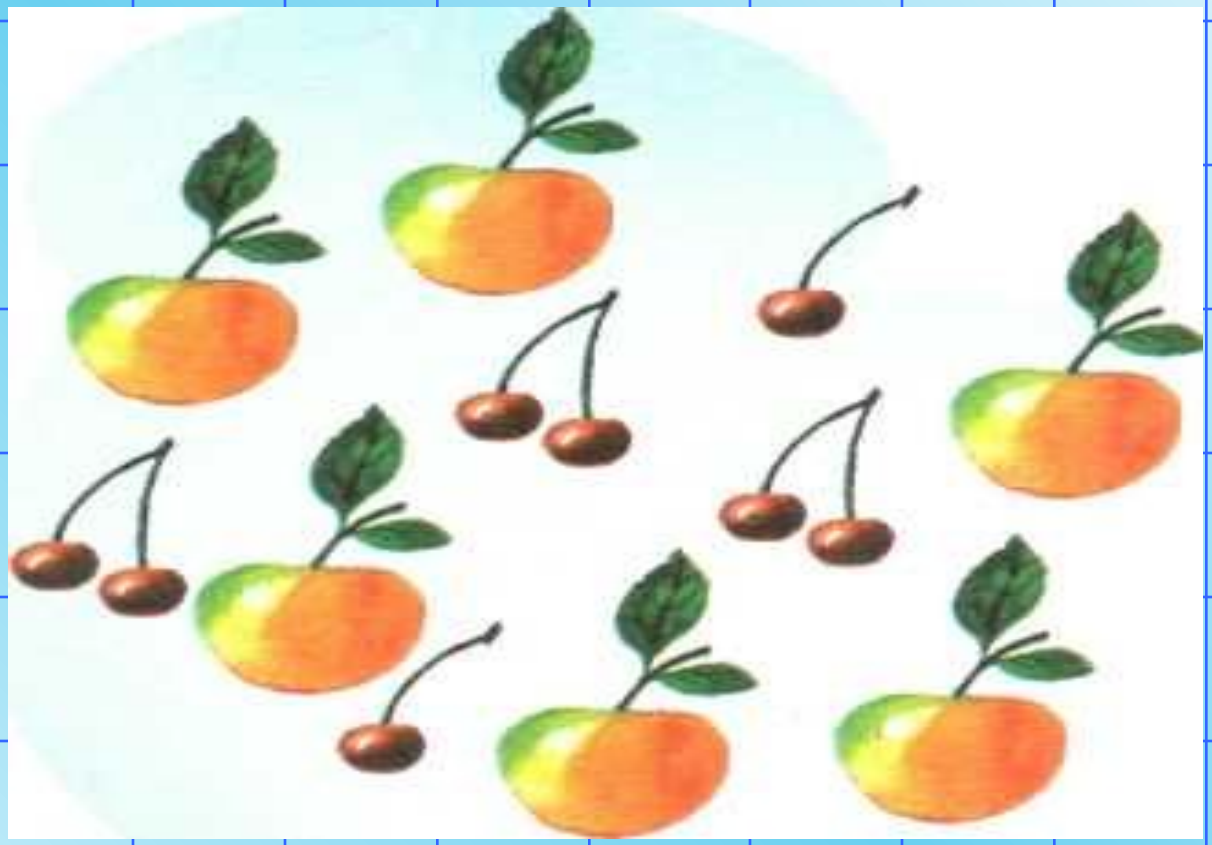

- Чего больше - яблок или вишенок?
- На сколько вишенок больше, чем яблок?

Решение: $8 - 6 = 2$

Ответ: вишенок на 2 больше, чем яблок.

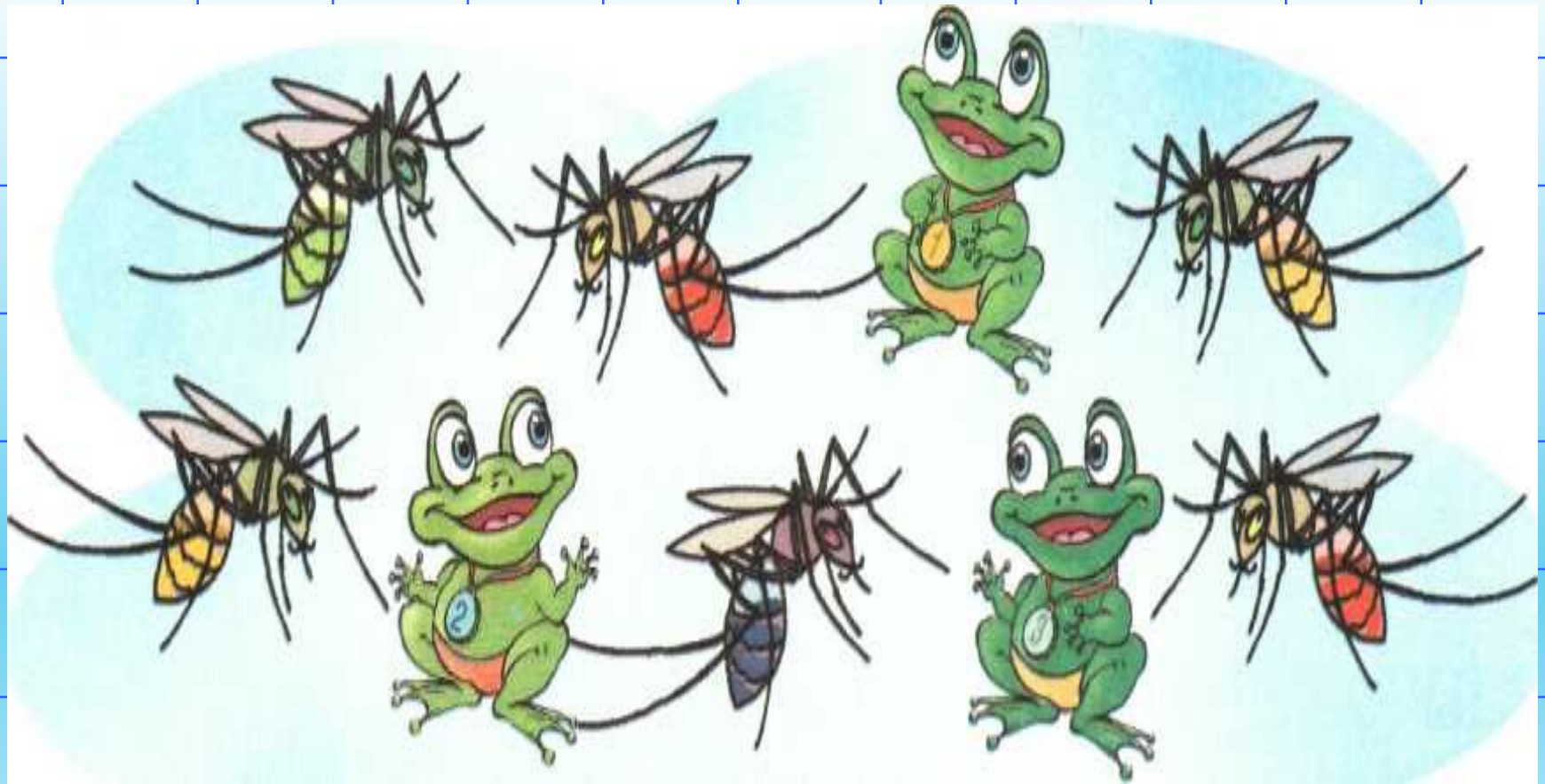

- Кого больше - лягушек или комаров?
- На сколько лягушек больше, чем комаров?

Решение: $6 - 3 = 3$

Ответ: комаров на 3 больше, чем лягушек.

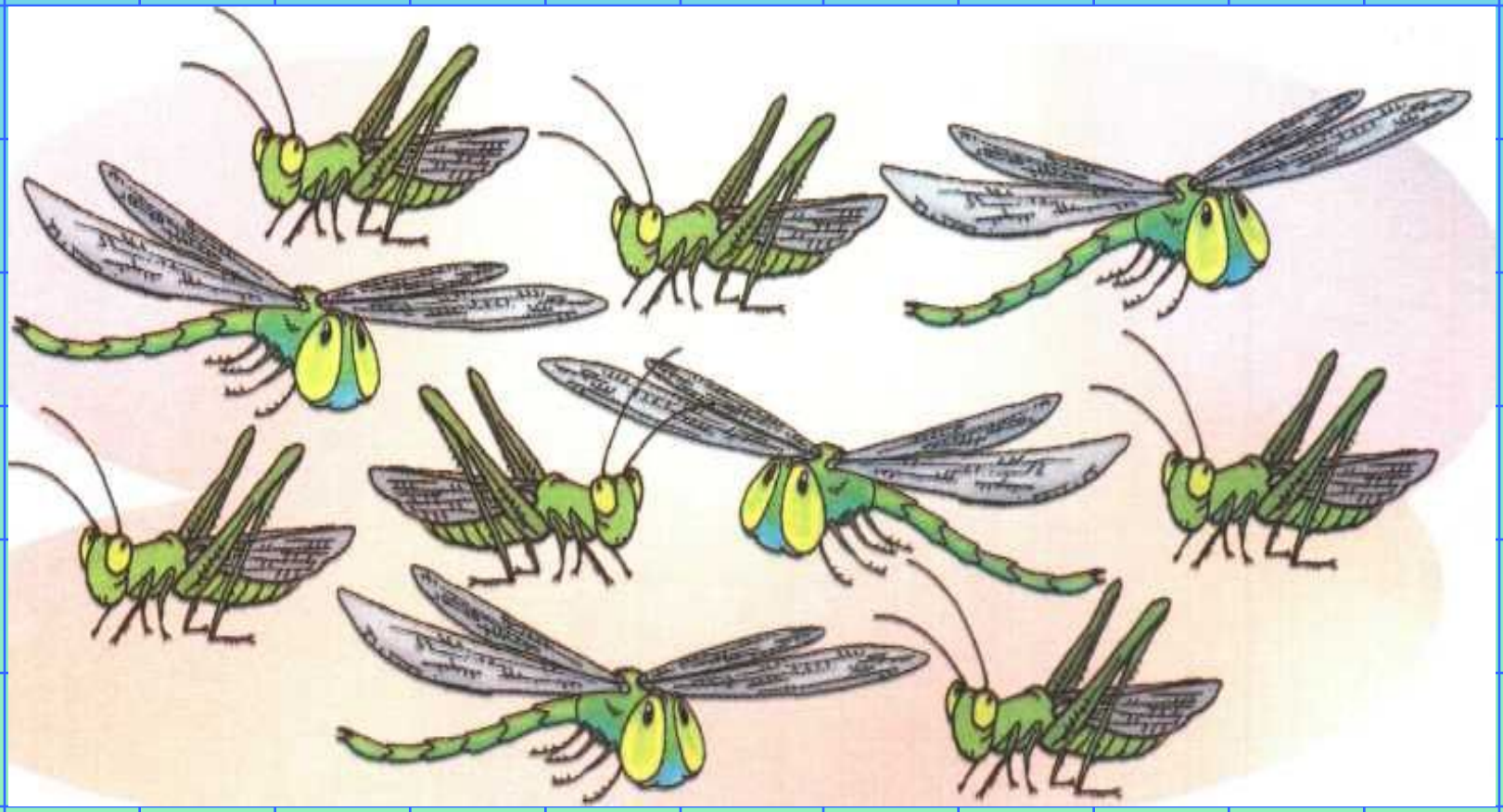

- Кого больше - кузнечиков или стрекоз?
- На сколько кузнечиков больше, чем стрекоз?

Решение: $6 - 4 = 2$

Ответ: кузнечиков на 2 больше, чем стрекоз.

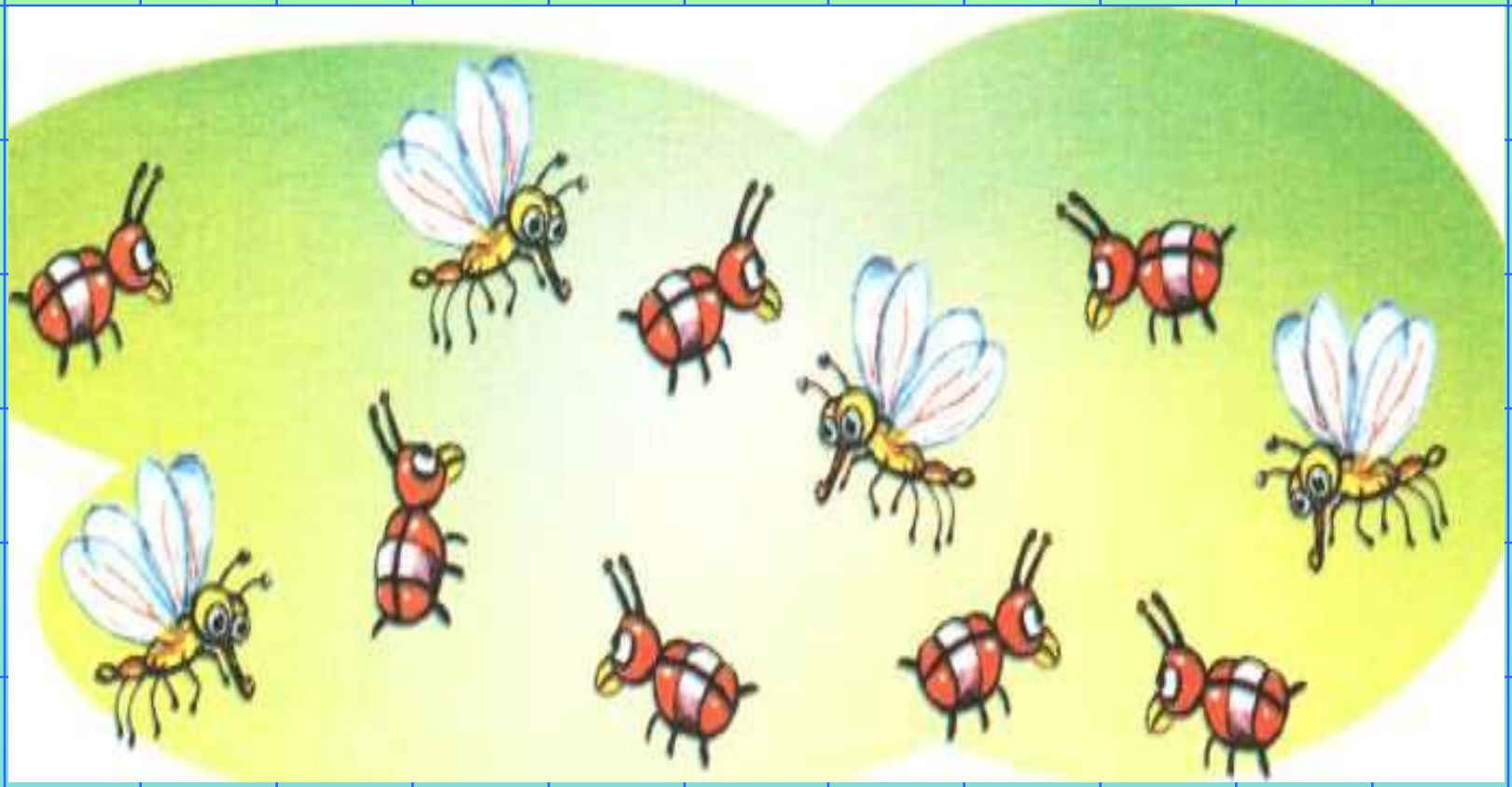

- Кого больше - бабочек или жуков?
- На сколько жуков больше, чем бабочек?

Решение: $7 - 4 = 3$

Ответ: жучков на 3 больше, чем бабочек.

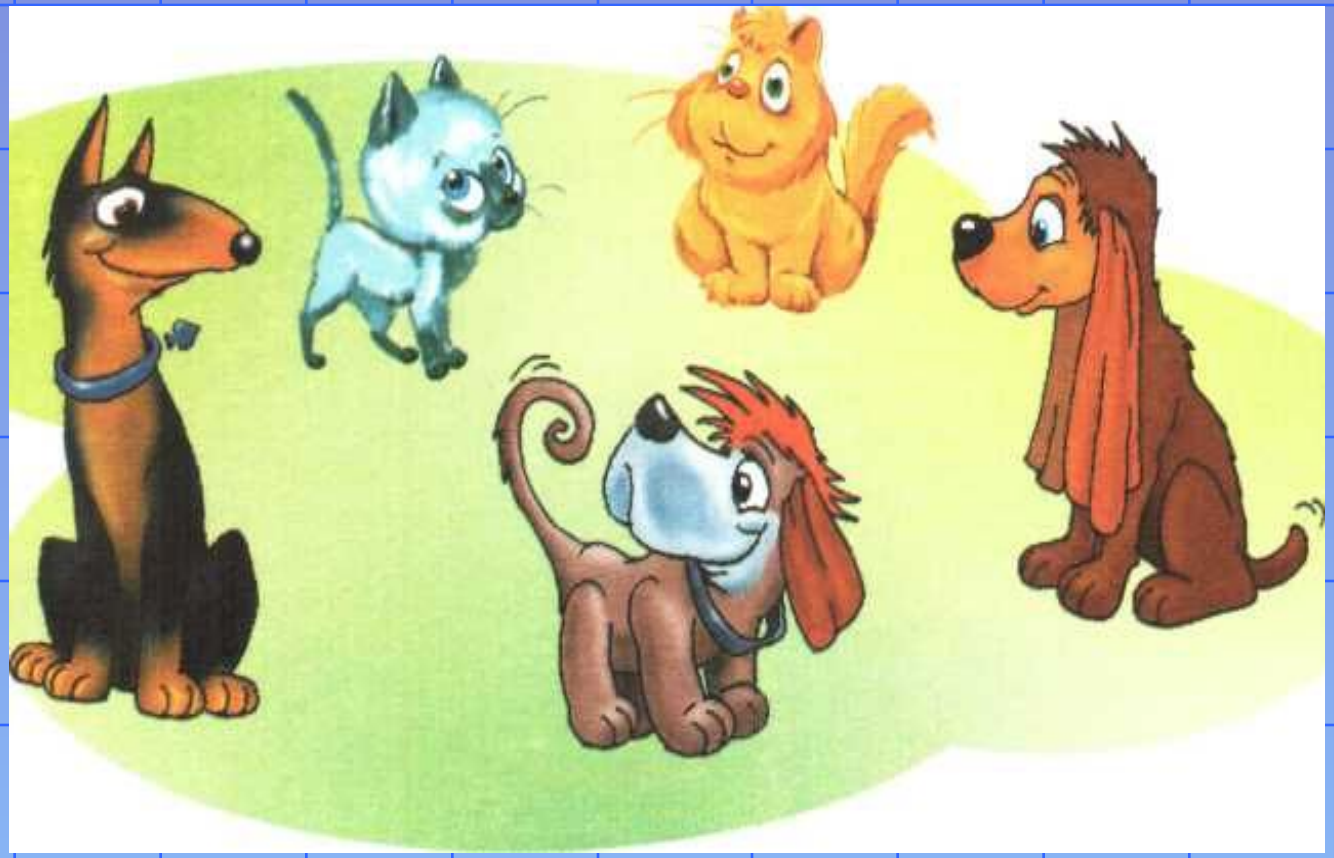

- Кого больше - котят или щенков?
- На сколько щенков больше, чем котят?

Решение: $5 - 3 = 2$

Ответ: щенков на 2 больше, чем котят.

Материалы для презентации

Цветные картинки из детских книжек-раскрасрк

Картинки с задачками –
Т.Юрьева «Медвежонок Миша. Мы дружим с цифрами»
Москва ООО «Ламанд Энтерпрайсиз», 1999