Понятие многогранника. Призма.

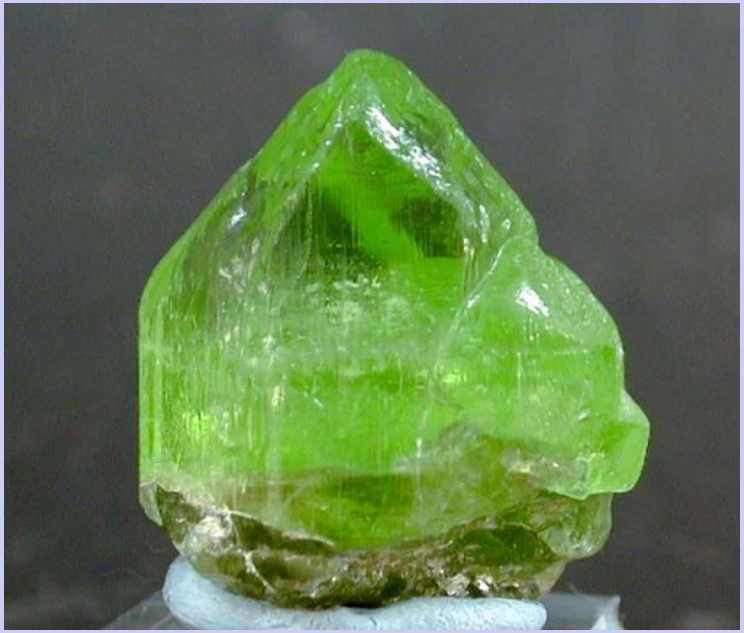

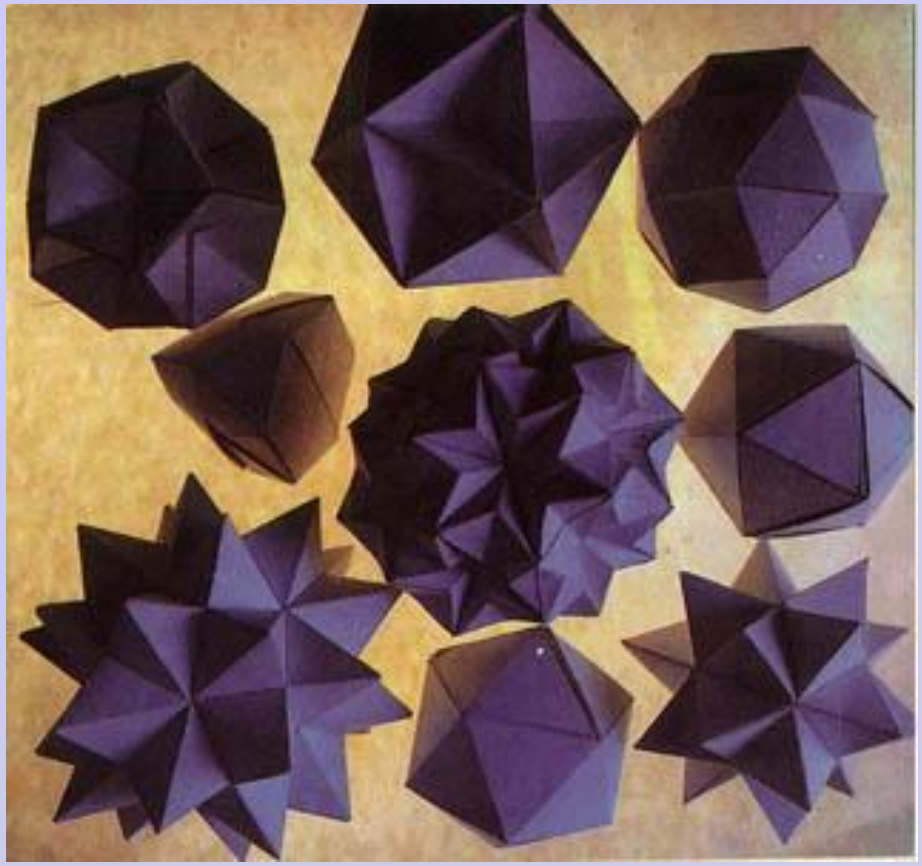

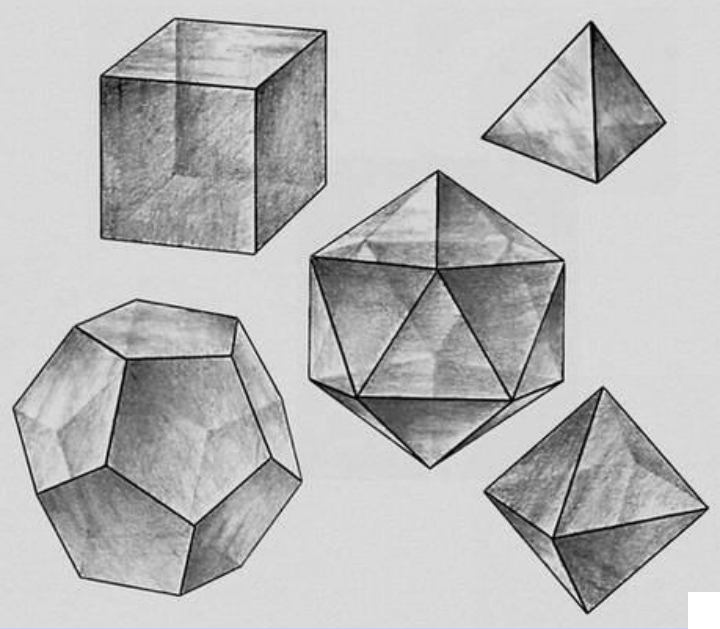

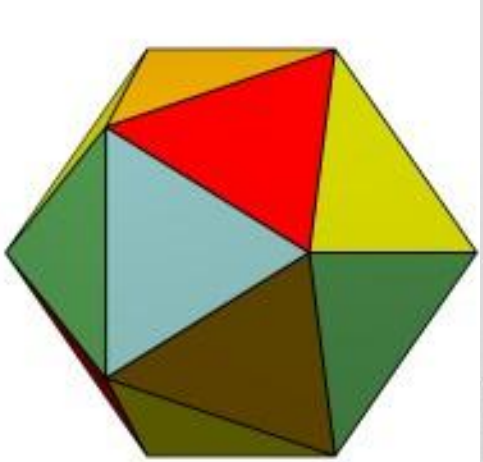

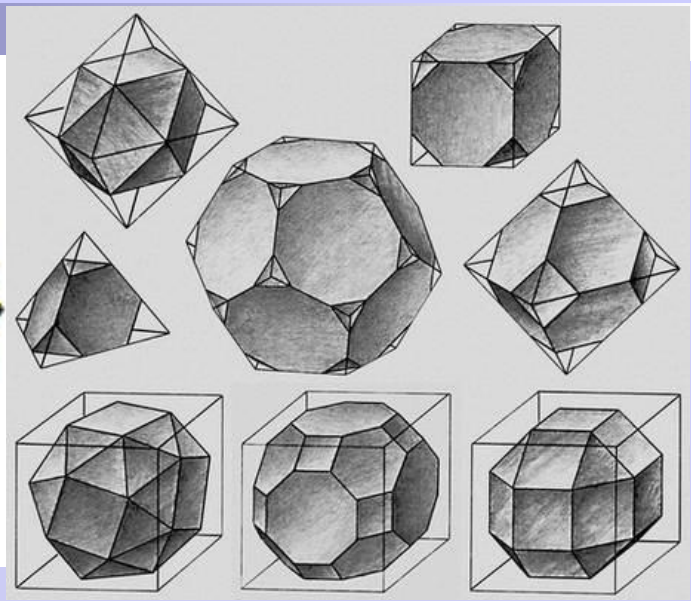

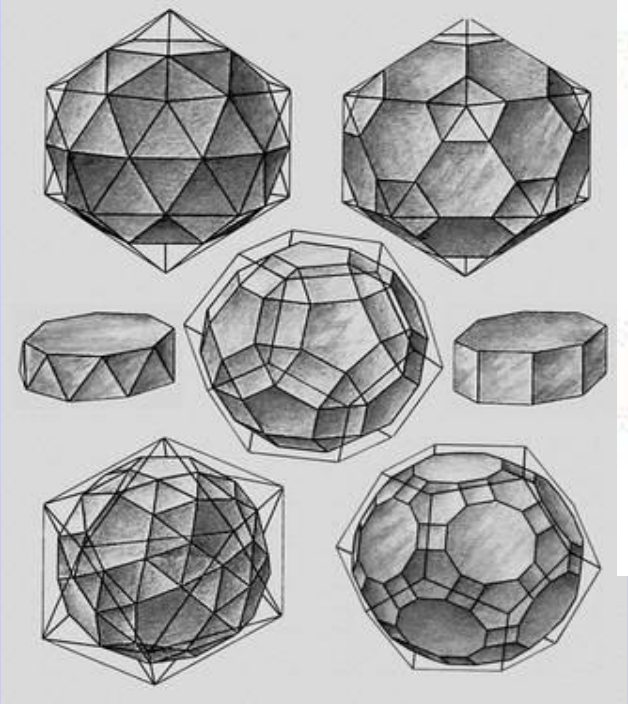

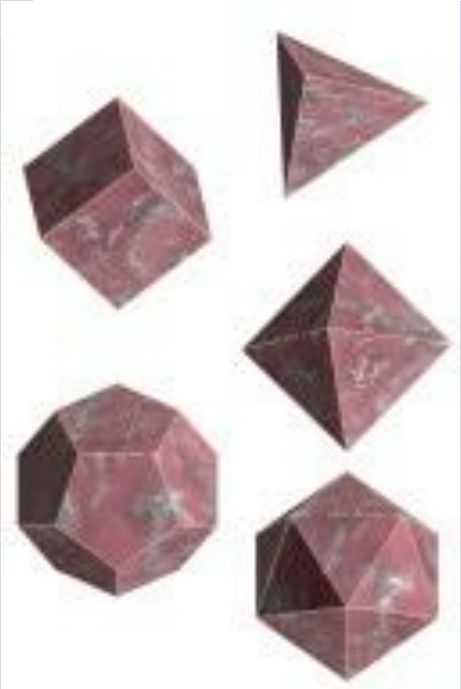

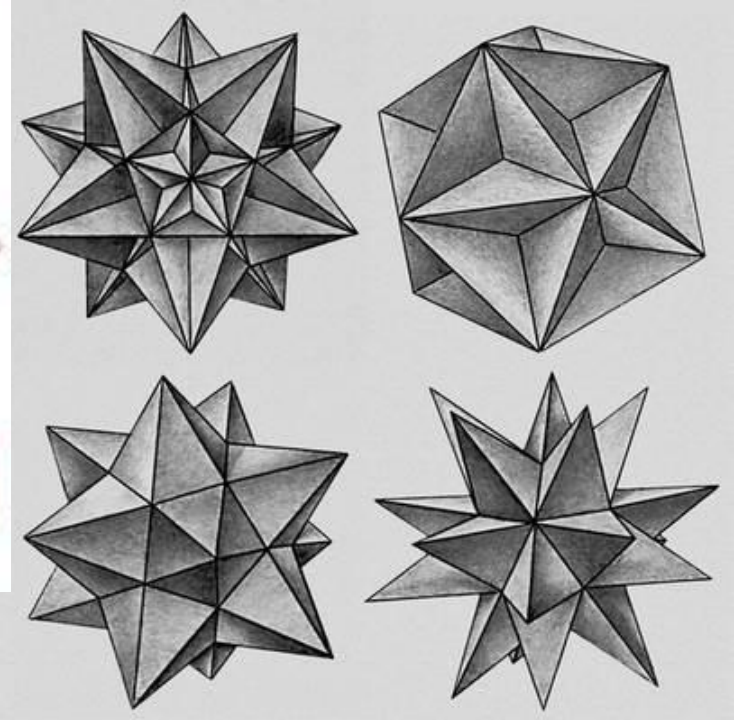

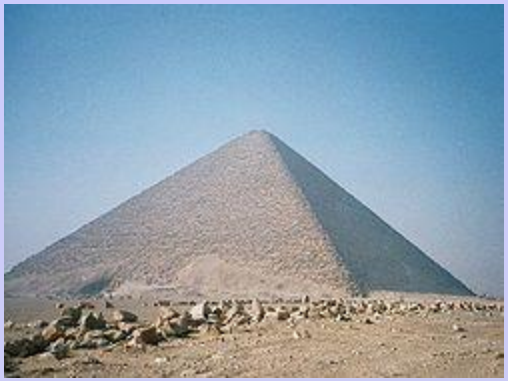

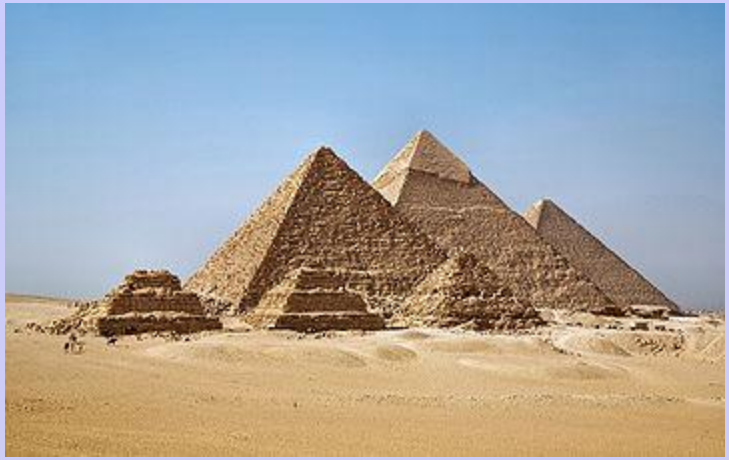

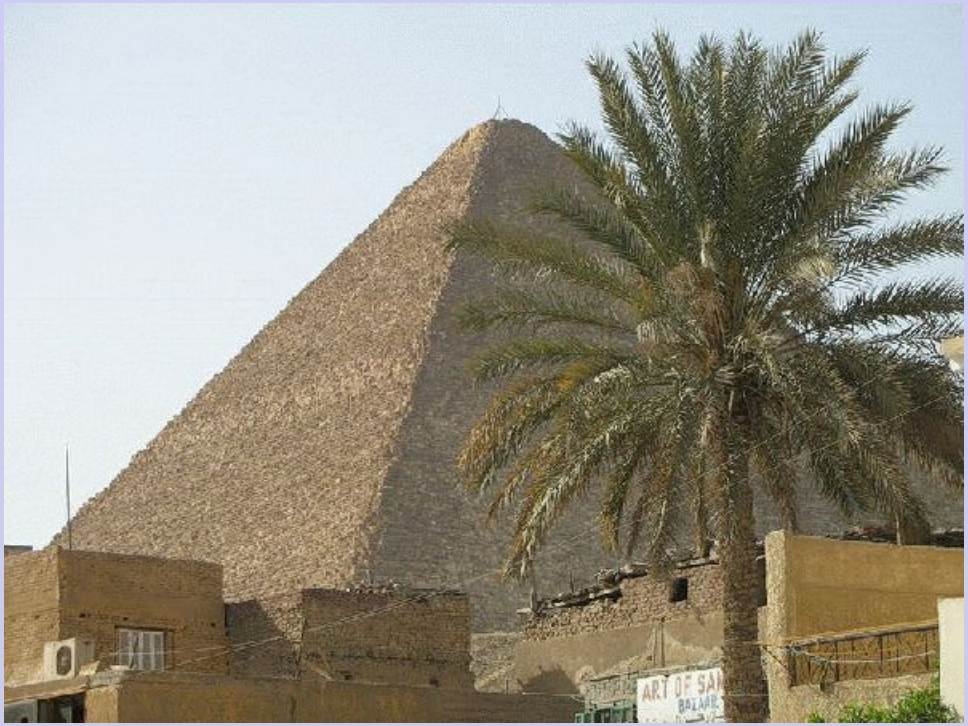
ART OF SA
BAZAAR

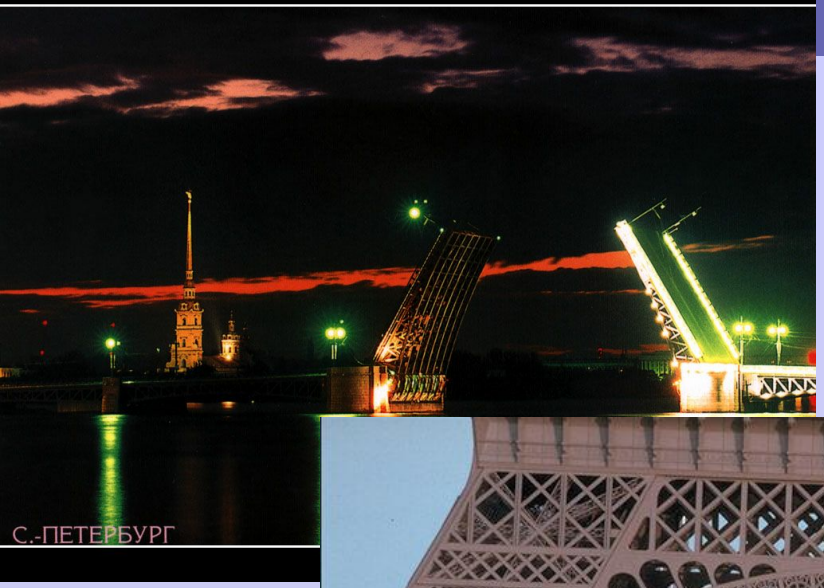
С.-ПЕТЕРБУРГ

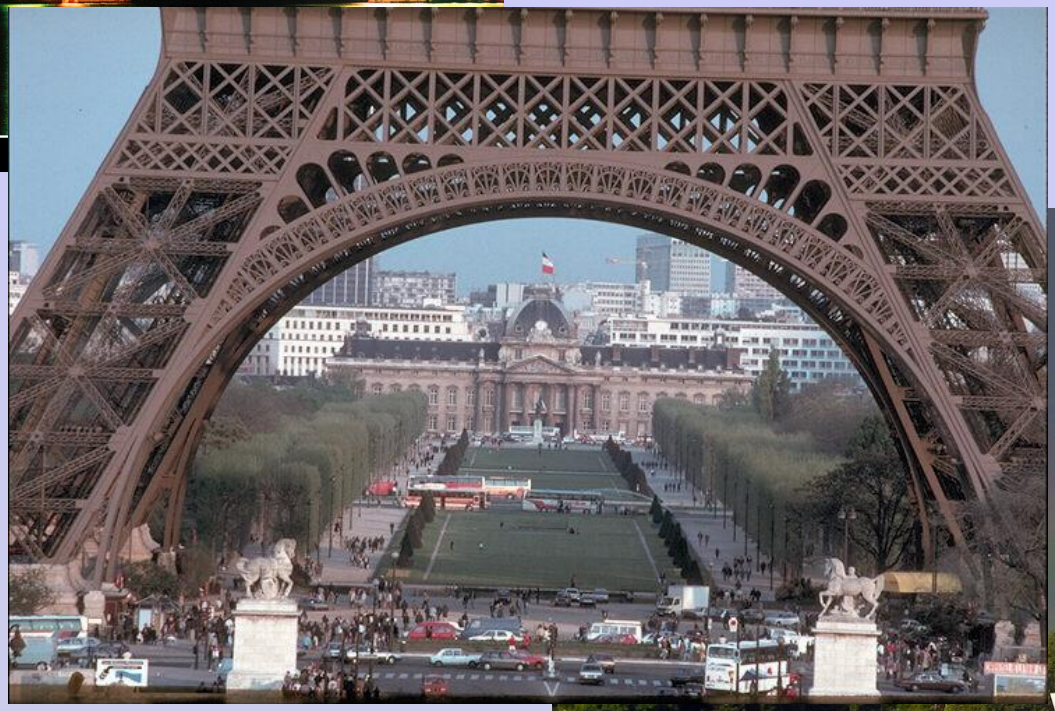

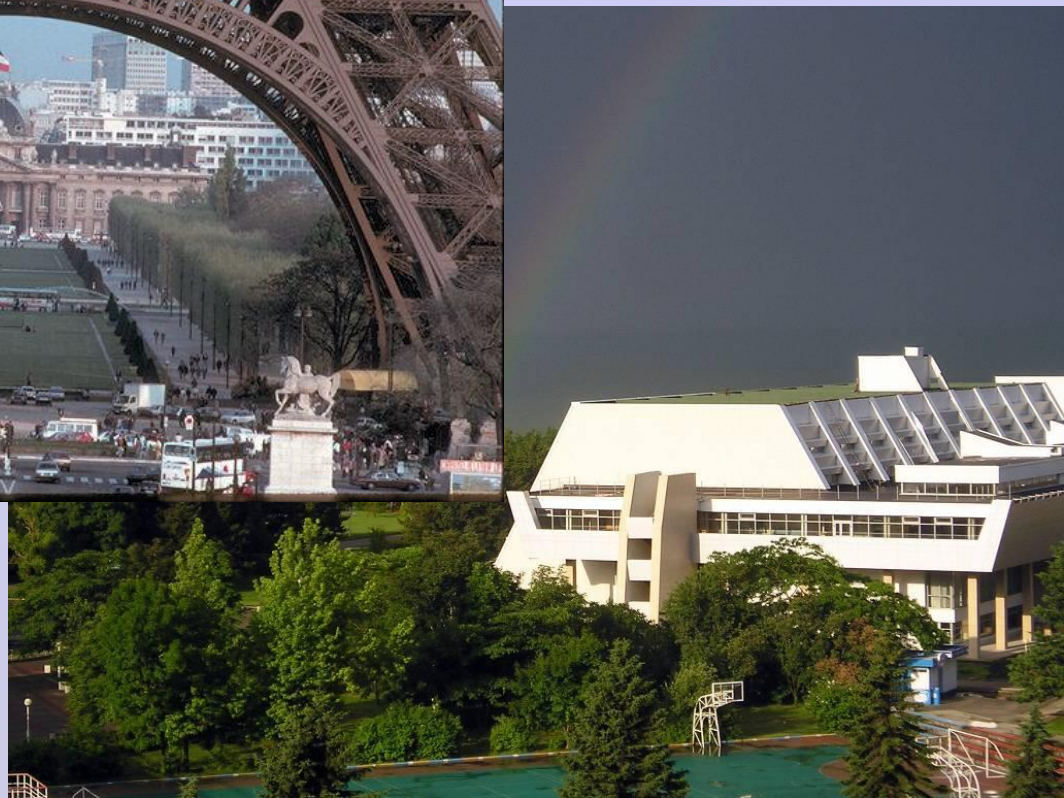

Многогранником называется _____, составленная из _____ и ограничивающая_____

Элементы многоугольника:

Гранями называются _____

Ребрами называются_____

Вершинами называются_____

Диагональю многогранника называется_____

_____

Виды многогранников:

Виды многогранников

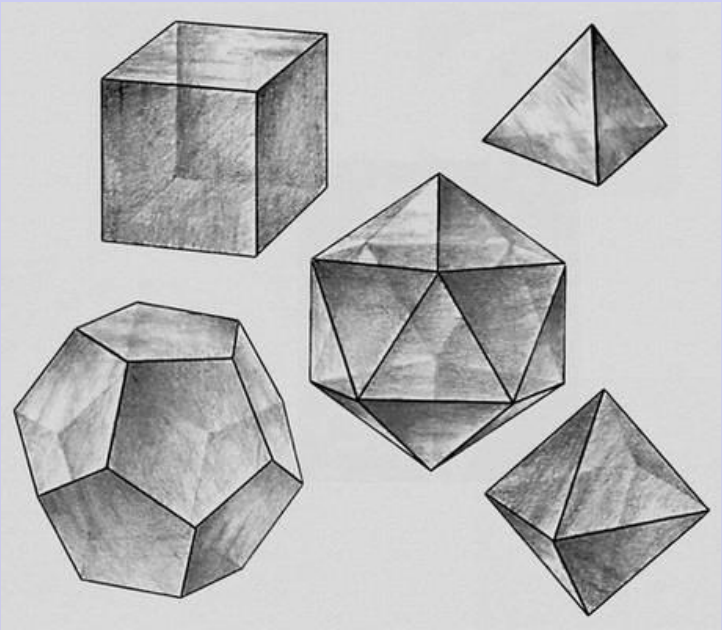

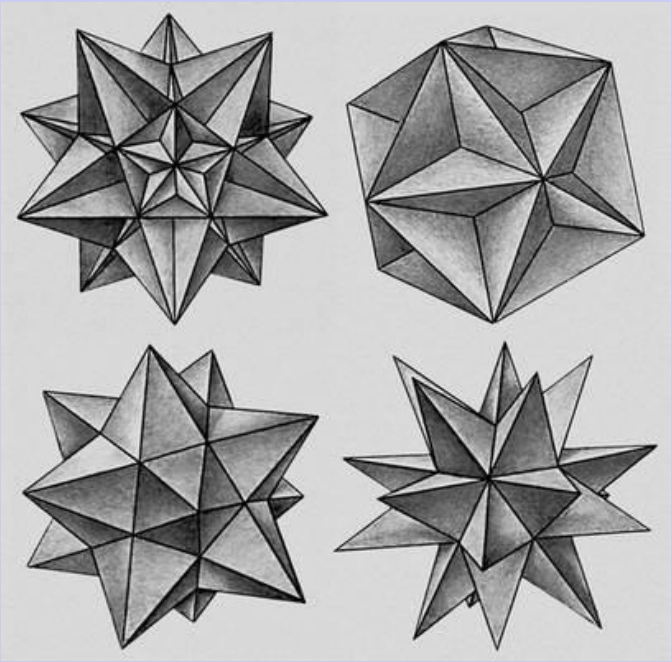

многогранник	Вершины (В)	Грани (Г)	Ребра (Р)	В+Г-Р
1				
2				
3				
4				
5				

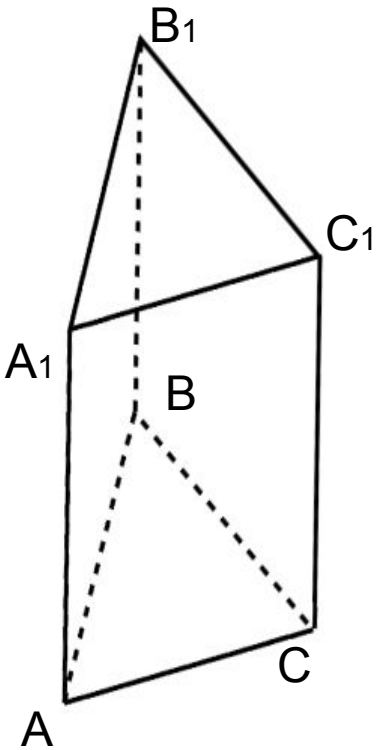

Леонард Эйлер (1707-1783)

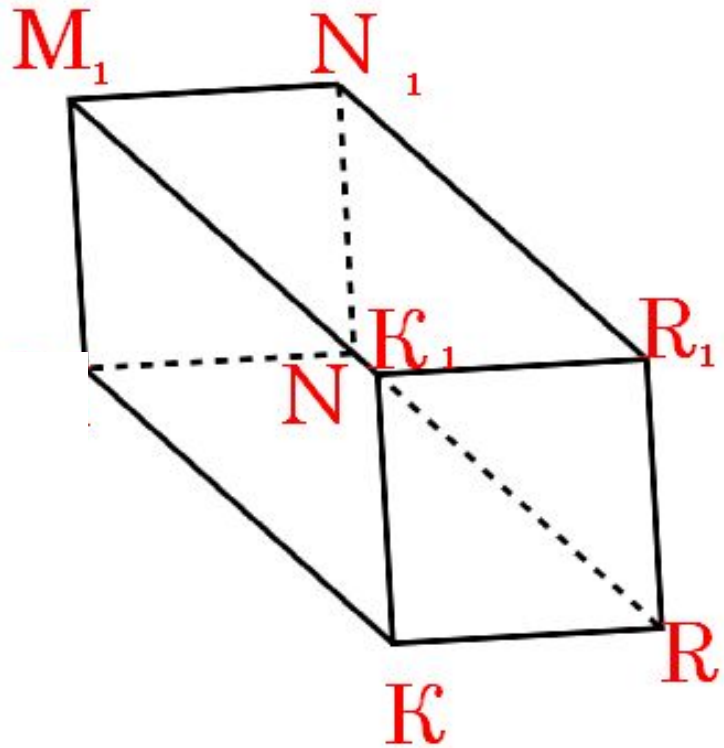

B1
C1
A1
B
C
A

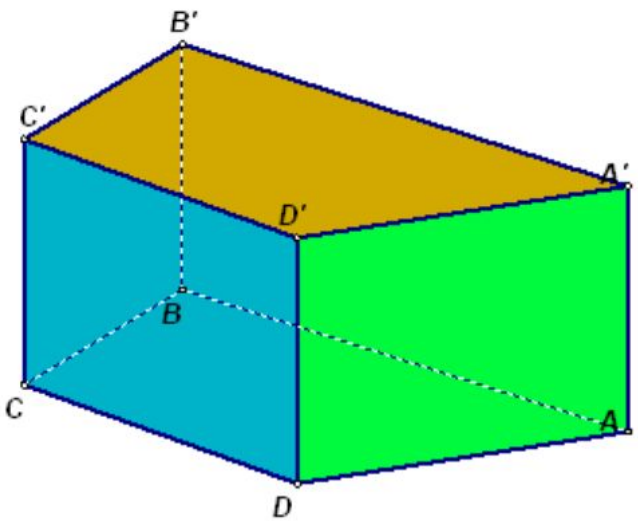

M1
N1
K1
R1
N
R
K

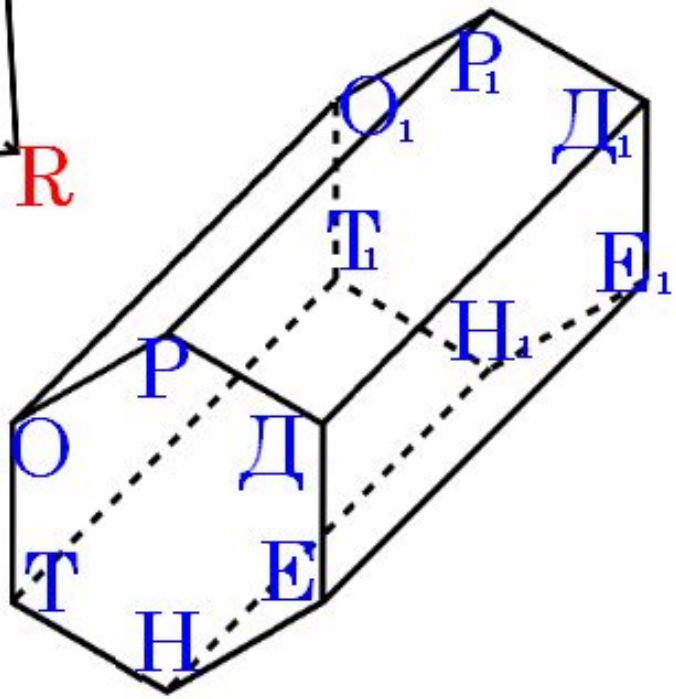

B'
C'
A'
D'
B
C
A
D

О1
Р1
Д1
Т1
Е1
Н1
Р
О
Д
Т
Е
Н

Призма – это _____

_____

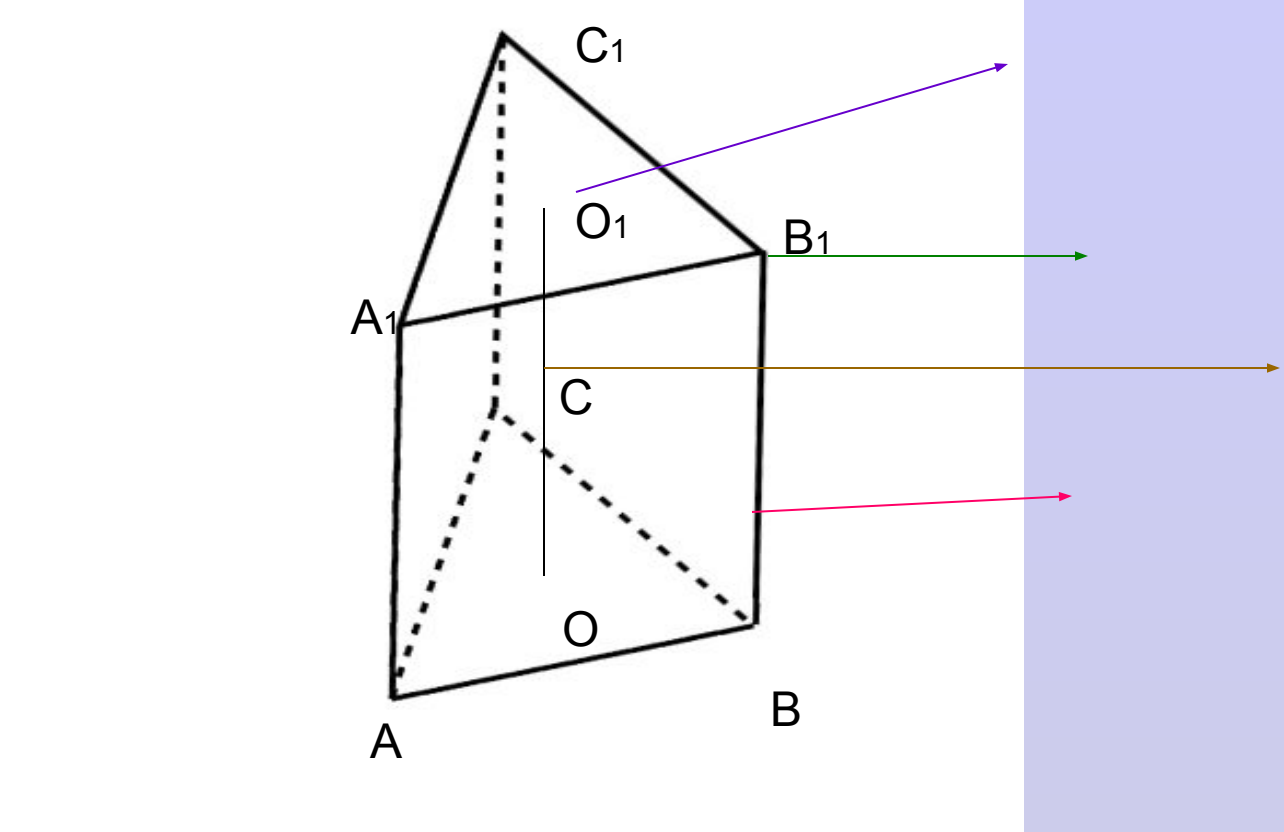

Элементы призмы:

Призма

Призма – это многогранник, составленный из двух равных многогранников $A_1A_2\ldots A_n$ и $B_1B_2\ldots B_n$, расположенных в параллельных плоскостях, и n параллелограммов $A_1A_2B_2B_1$, $A_2A_3B_3B_2$, …, $A_nA_1B_1B_n$.

грань

ребро

вершина

высота

Призма

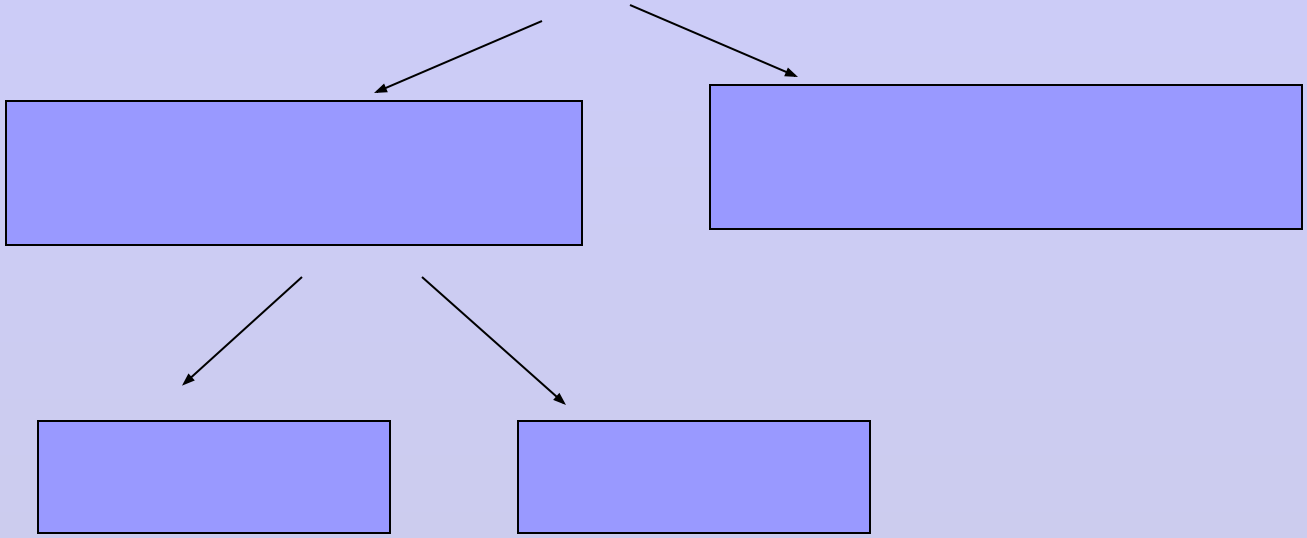

- *В чем неточность следующего определения призмы*:
«Призмой называется многогранник, у которого две грани - равные многоугольники с соответственно параллельными сторонами, а все остальные грани - параллелограммы»?
- Виды параллелепипедов.
- Может ли правильная призма быть наклонной?
- Существует ли призма, у которой только одно боковое ребро перпендикулярно плоскости основания?
- Существует ли призма, у которой только одна боковая грань перпендикулярна плоскости основания?
- Является ли призма прямой, если у неё:
  - все ребра равны,
  - все боковые грани - квадраты,
  - все боковые ребра -прямоугольники?
- Покажите, что число ребер призмы кратно 3.
- Сколько боковых граней прямоугольной формы может иметь параллелепипед?
- В каком параллелепипеде все диагонали равны?

×åòûðåõóãÎëüíàÿ ïðèçìà.gsp

Òðåóãîëüíàÿ ïðèçìà.gsp

✔Сколько вершин, ребер, граней имеет шестиугольная призма?

✔Какое наименьшее число граней, ребер, вершин может иметь призма?

✔Как называется призма, у которой каждая грань может служить основанием?

Сколько диагоналей можно провести:

а) в четырехугольной призме,

б) в треугольной призме?

Три измерения прямоугольного параллелепипеда равны 1м, 2м, 3м.

Найдите:

а) сумму длин всех его ребер,

б) сумму площадей всех его граней,

в) длины всех его диагоналей.

Успехов

и

удачи!