Действия с векторами

Оглавление

- Сложение векторов.
- Вычитание векторов.
- Умножение вектора на число.

Сложение векторов

Правило «Треугольника»

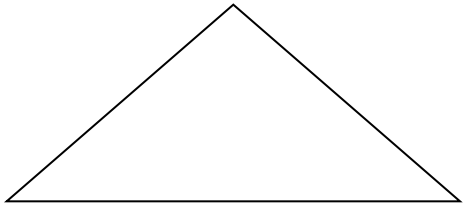

Правило «Параллелограмма»

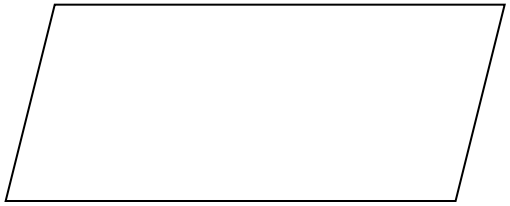

Правило «Многоугольника»

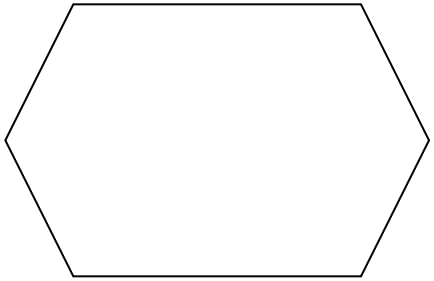

Правило «Треугольника»

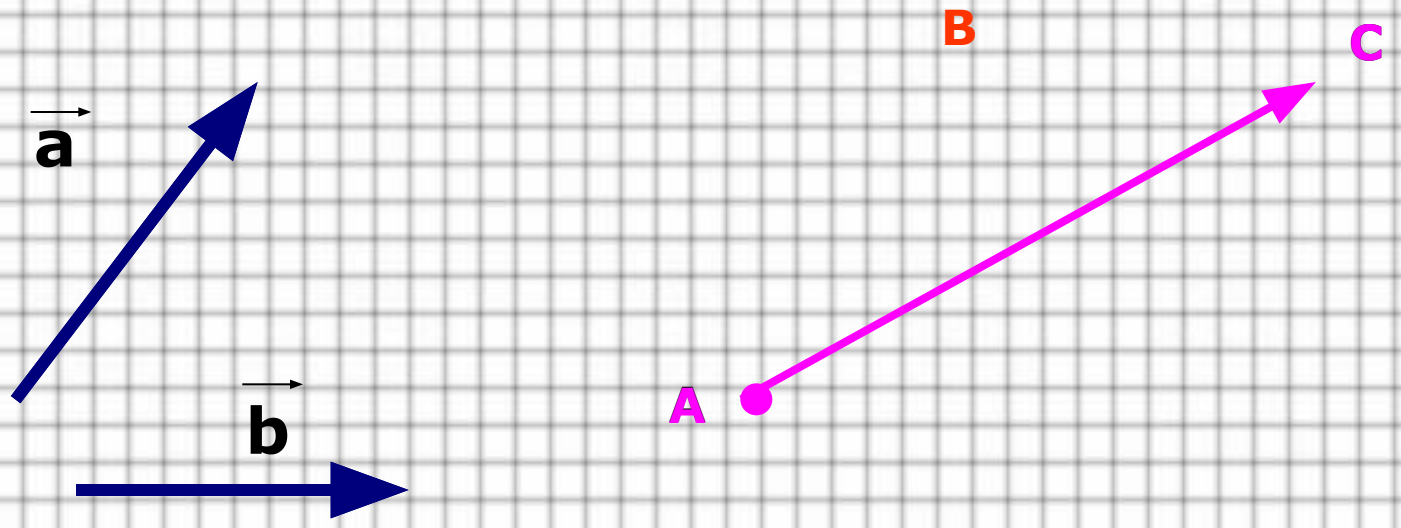

$$\vec{a} + \vec{b} = \overrightarrow{AB} + \overrightarrow{BC} = \overrightarrow{AC}$$

(для неколлинеарных векторов)

Правило «Треугольника»

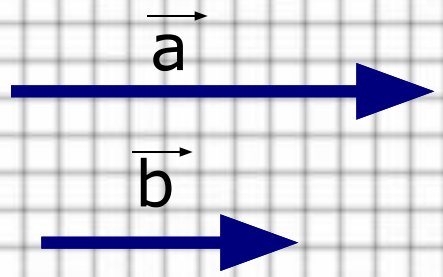

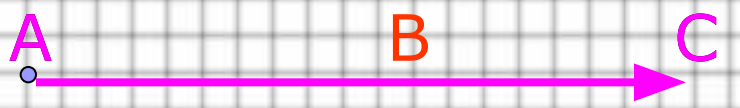

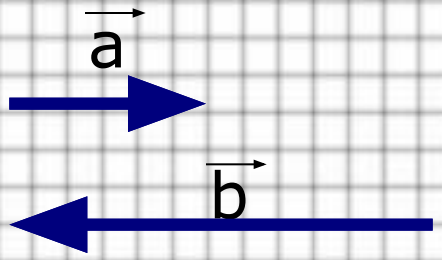

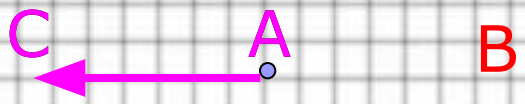

$$\vec{a} + \vec{b} = \overrightarrow{AB} + \overrightarrow{BC} = \overrightarrow{AC}$$

(для коллинеарных векторов)

Правило «Параллелограмма»

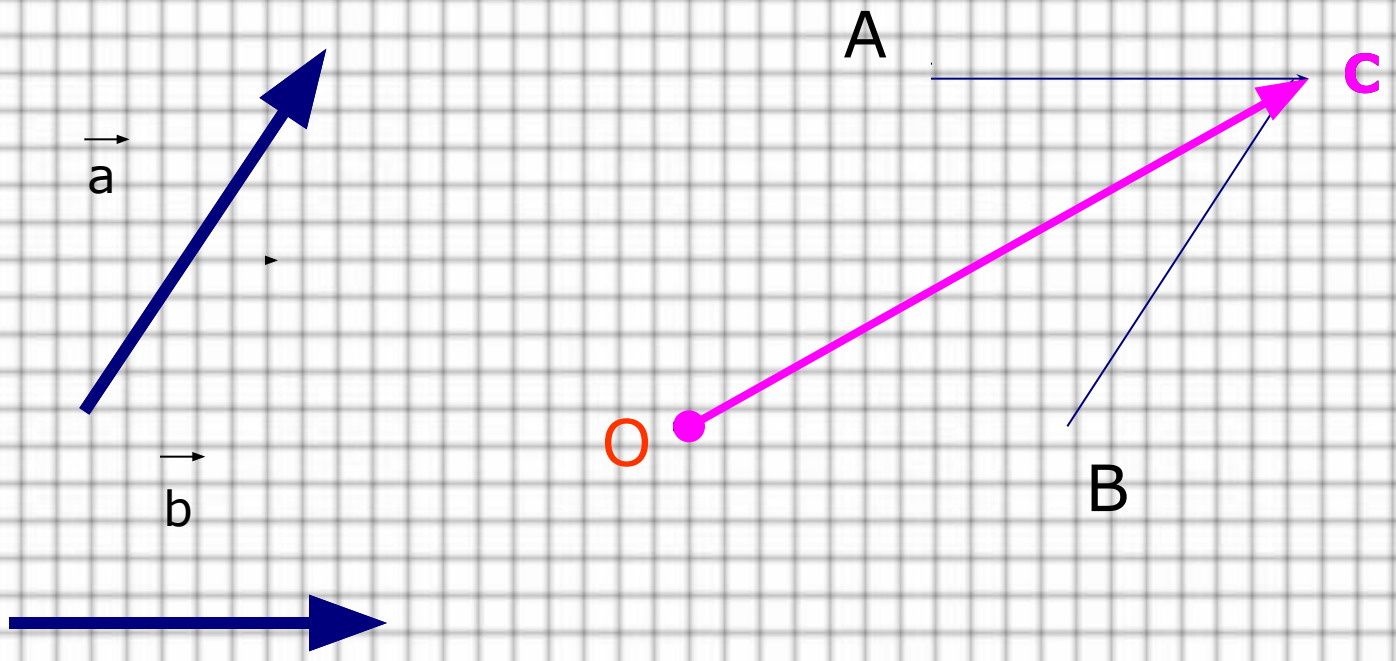

$$\vec{a} + \vec{b} = \overrightarrow{OA} + \overrightarrow{OB} = \overrightarrow{OC}$$

Правило «Многоугольника»

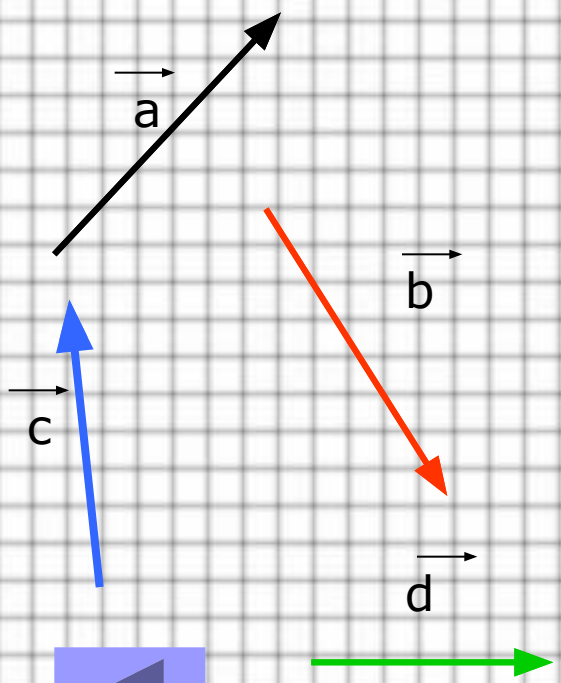

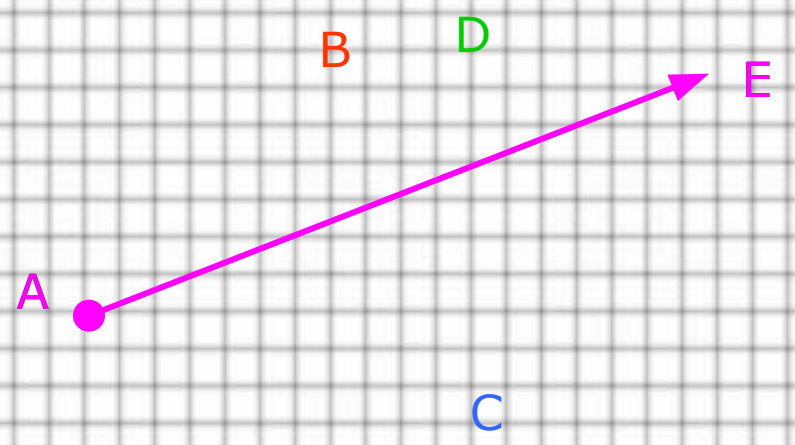

$\vec{a} + \vec{b} + \vec{c} + \vec{d} = \overrightarrow{AB} + \overrightarrow{BC} + \overrightarrow{CD} + \overrightarrow{DE} = \overrightarrow{AE}$

Вычитание векторов

I Замена вычитания сложением

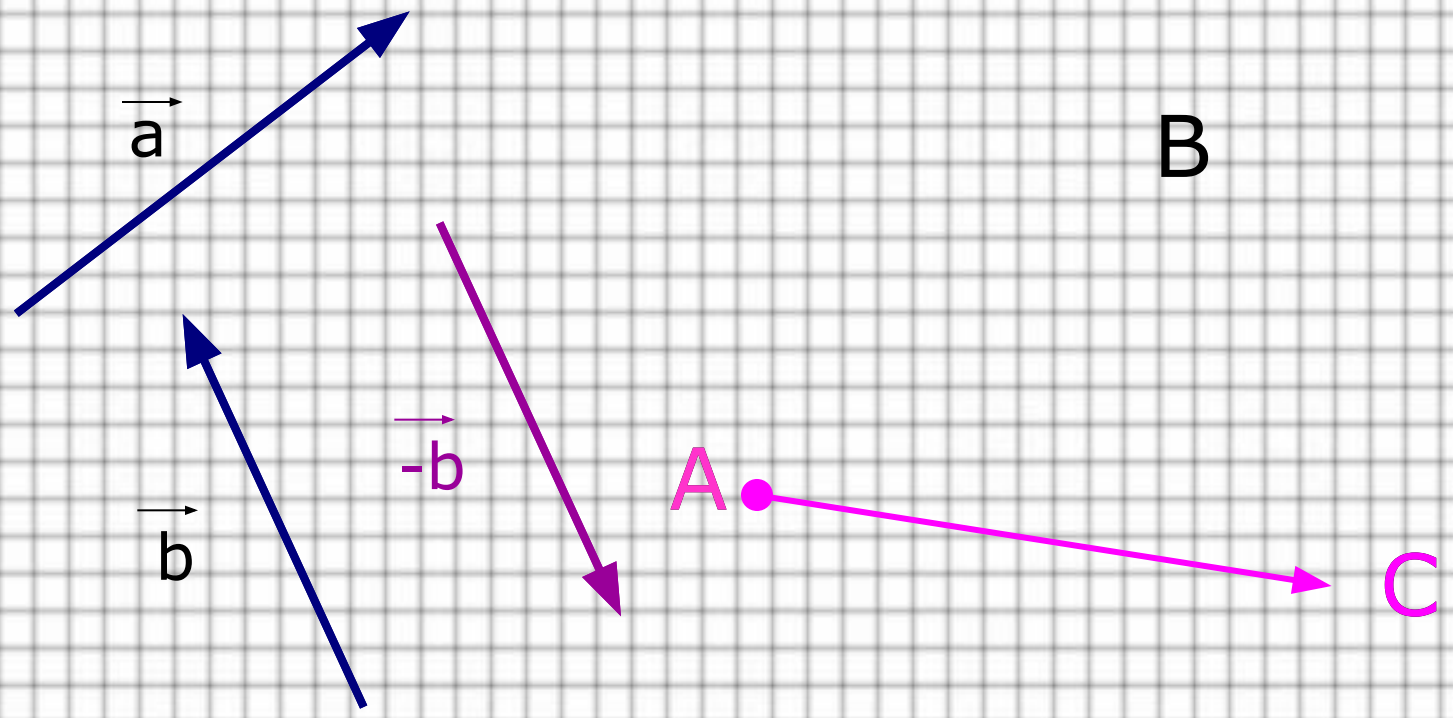

$$\vec{a} - \vec{b} = \vec{a} + (-\vec{b}) = \overrightarrow{AB} + \overrightarrow{BC} = \overrightarrow{AC}$$

Вычитание векторов

Какое правило сложения было использовано в предыдущем слайде ?

Ответ: Правило «Треугольника».

Попробуйте выполнить вычитание, используя сложение по правилу «Параллелограмма»

Вычитание векторов

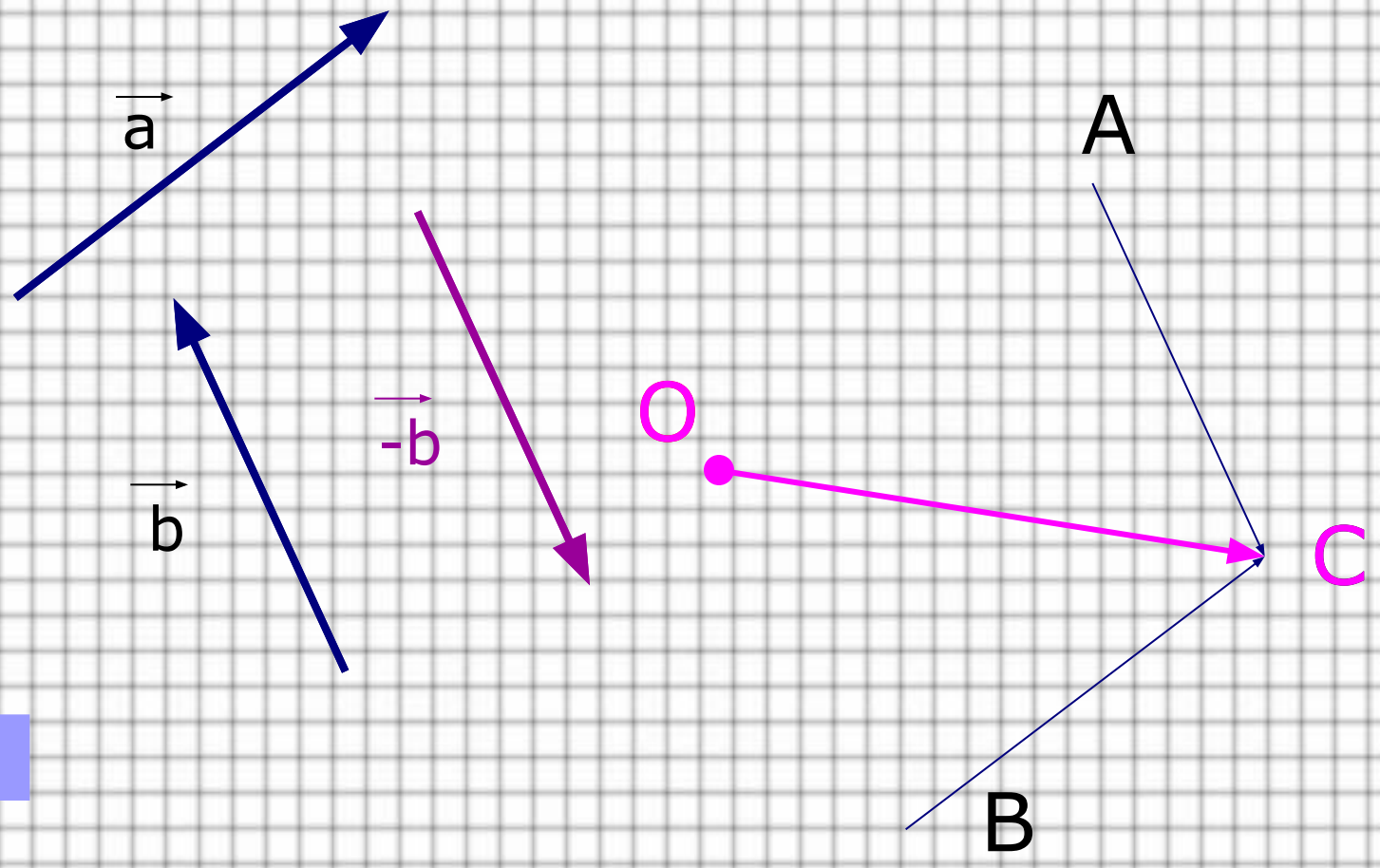

$$\vec{a} - \vec{b} = \vec{a} + (-\vec{b}) = \overrightarrow{OA} + \overrightarrow{OB} = \overrightarrow{OC}$$

Вычитание векторов

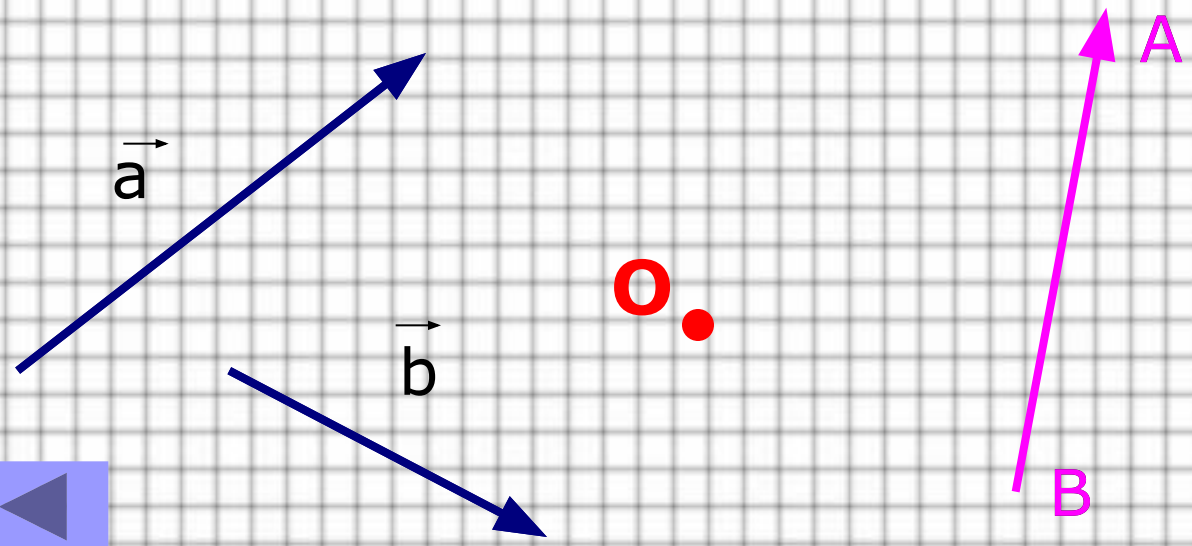

II Вычитание векторов методом отложения их от одной точки.

$$\vec{a} - \vec{b} = \overrightarrow{OA} - \overrightarrow{OB} = \overrightarrow{BA}$$

Умножение вектора на число

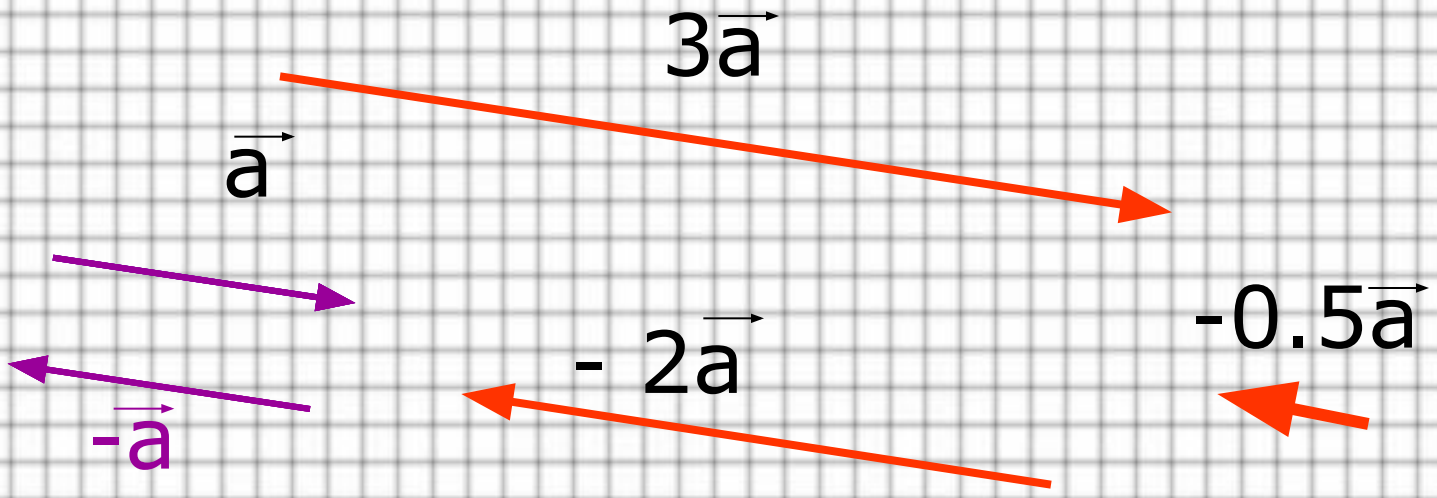

$k \cdot \vec{a} = \vec{b} \Leftrightarrow$ 1. $|k| \cdot |\vec{a}| = |\vec{b}|$

2. Если $k \geq 0$, то $\vec{b} \uparrow\uparrow \vec{a}$,

если $k < 0$, то $\vec{b} \uparrow\downarrow \vec{a}$.