

# Число та цифра 5



# Назви «сусідів» числа



# Назви «сусідів» числа



# Назви «сусідів» числа



4

A cartoon illustration of a house with a brown brick wall, a brown roof, and a brown chimney. A white square window with a yellow border is centered on the front wall, containing the red number 4.



5

A cartoon illustration of a house with a brown brick wall, a brown roof, and a brown chimney. A white square window with a yellow border is centered on the front wall, containing the red number 5.



6

A cartoon illustration of a house with a brown brick wall, a brown roof, and a brown chimney. A white square window with a yellow border is centered on the front wall, containing the red number 6.

# Назви «сусідів» числа




# Назви «сусідів» числа



Гра  
«Мовчанка»



Гра  
«Мовчанка»




4 5




Гра  
«Мовчанка»

1

2




Гра  
«Мовчанка»



Гра  
«Мовчанка»

5

6



**Гра**  
**«Мовчанка»**

**1 2 3 4 5**


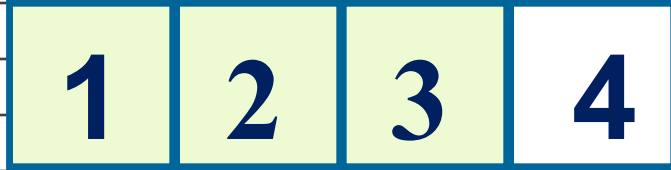
**Гра**  
**«Мовчанка»**

**5 6 7 8 9**



Гра  
«Мовчанка»

5 6 7 8 9


*Які числа заховались?*



# Самостійна робота








4

1


5



5

1

4

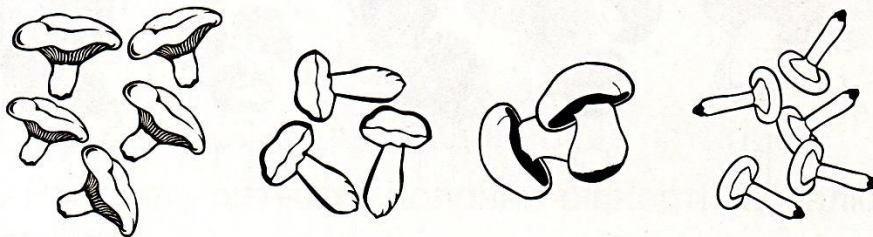


4 < 5


5 > 3

4 > 2


1. Розфарбуй ті гриби, яких по п'ять.



2.



3. Порівняй за зразком.



$5 > 4$


$3 \square 5$

$\square \square \square$

$\square \square \square$

$\square \square \square$

4. Зафарбуй п'ятикутники. А інші фігури заштрихуй.



5.





