Занимательная математика

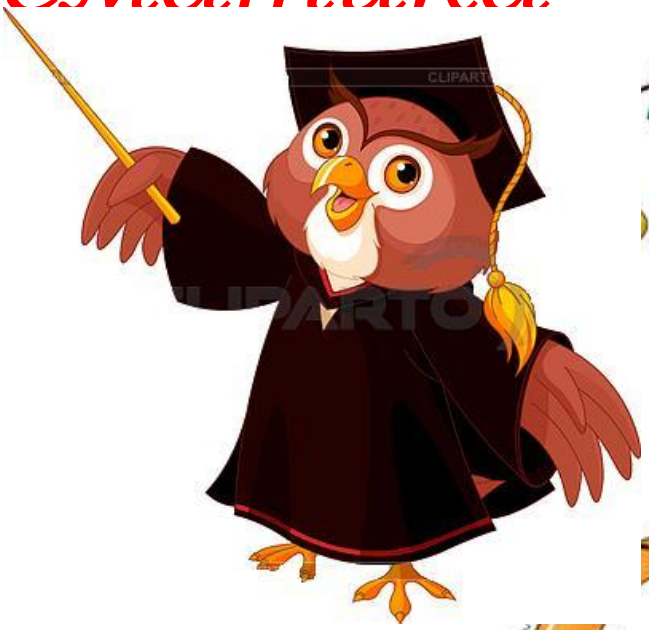

Математика в стихах

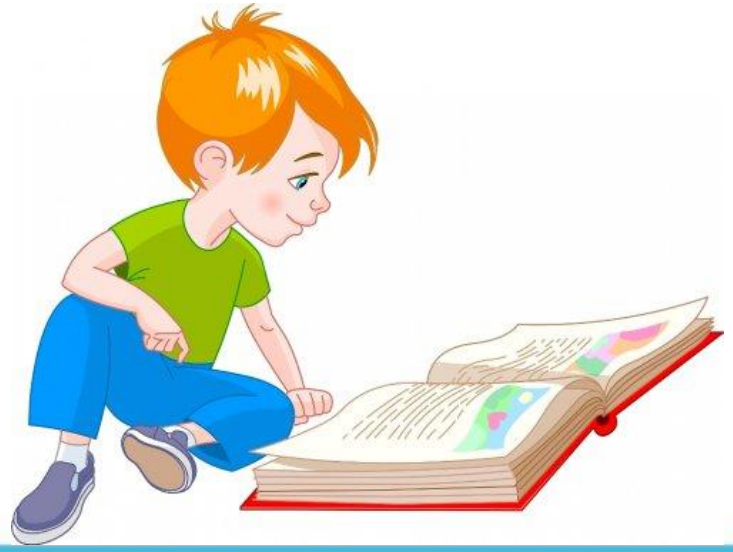

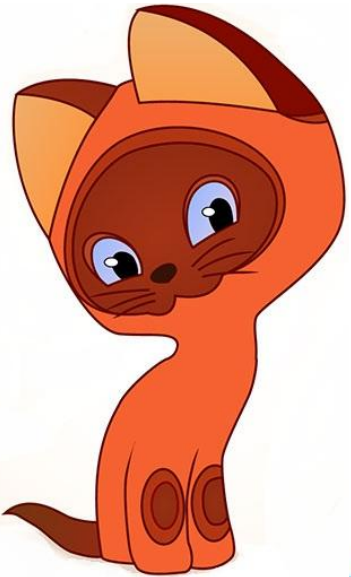

Наш кот Васька-рыболов
Притащил большой улов:
Больших 15 окуней,
В 3 раза меньше карасей.
Какой же у кота улов?
Кто ответить нам готов?

Проверь:

15:3+15=20

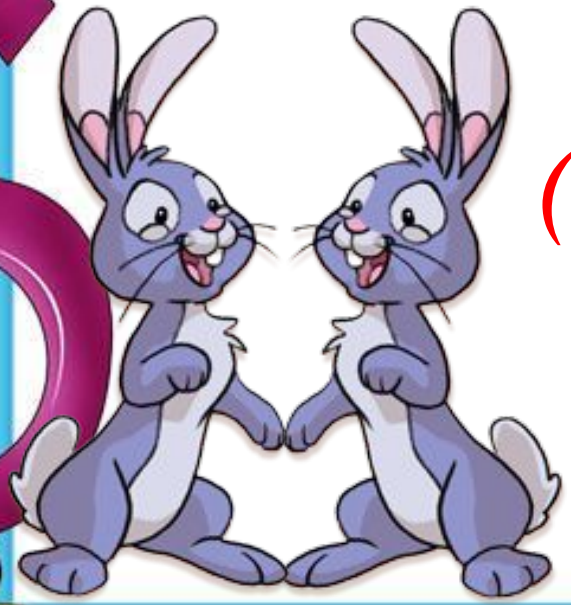

К двум зайчатам в час обеда
Прискакали 3 соседа.
В огороде зайцы сели
И по 3 морковки съели.
Кто считать ,ребята ,ловок?
Сколько съедено морковок?

Проверь:
(2+3)х3=15

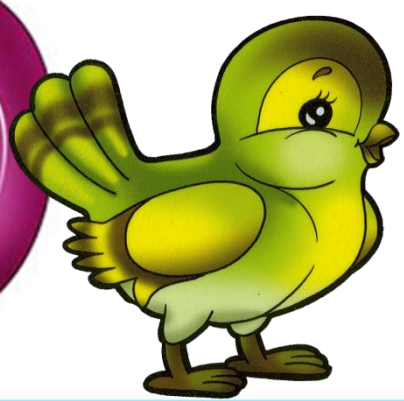

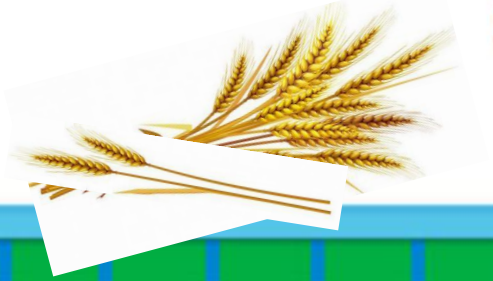

В лапках принесла синица
Девять колосков пшеницы.
В каждом колоске пшеницы
Девять зёрнышек хранится.
Сколько зёрнышек пшеницы
В землю бросила синица?

Проверь:
(9х9)=81

РЕБУСЫ

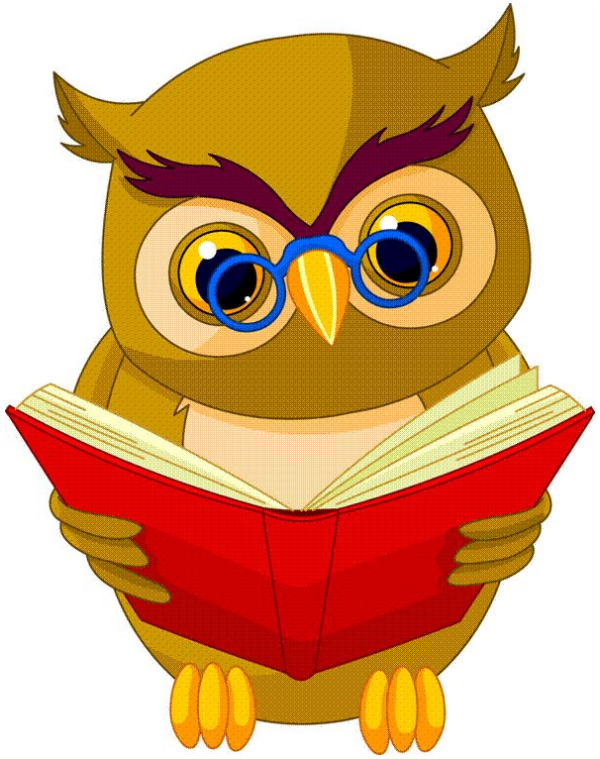

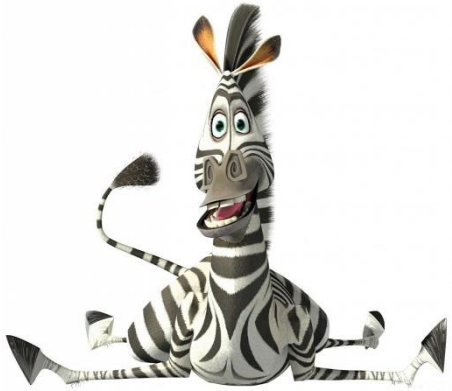

1 ОЧКА

ВИ 3 НА

Ш 3 Х

РЕ 100 РАН

40 А

СМОР 1 А

Р1 КА

АК 3 СА

ПРОВЕРЬ:

ОДИН-ОЧКА

ВИ-ТРИ-НА

Ш-ТРИ-Х

РЕ-СТО-РАН

СОРОК-А

СМОР-ОДИН-А

Р-ОДИН-КА

АК-ТРИ-СА

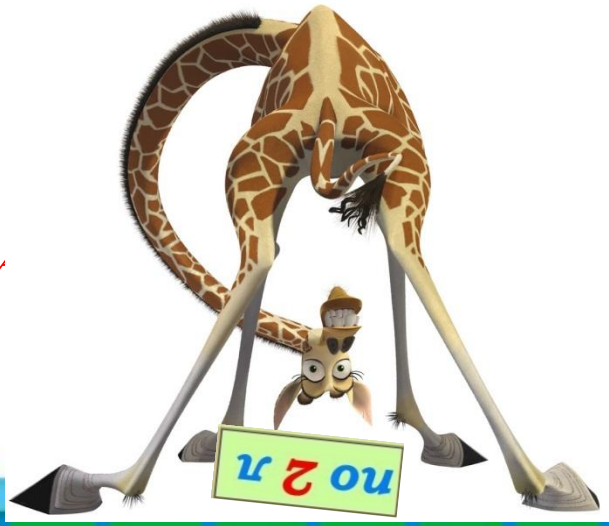

Посчитай-ка

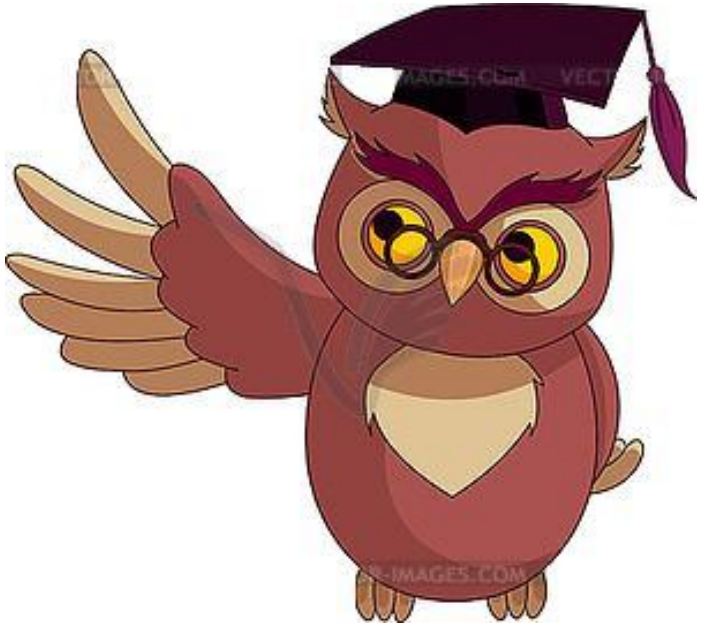

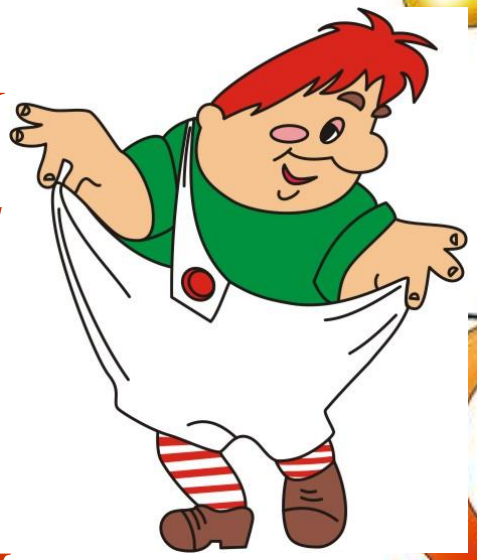

Решите примеры. Каждой цифре в ответе соответствует буква. После того, как расставите буквы в порядке убывания, вы узнаете, как зовут нашего гостя.

(57-36):3=	7	О
(31-28)x9=	27	К
(11+7):2=	9	Л
(19+5):3=	8	С
(98-90)x3=	24	А
(88-83)x2=	10	Р
(45-5):10=	4	Н

КАРЛСОН

Расставь скобки так, чтобы равенства были верными

31-10-3=24	31-(10-3)=24
54-12+8=34	54-(12+8)=34
16-10x7=42	(16-10)x7=42
3x9-3:2=9	3x(9-3):2=9
54:9x5=30	54:9x5=30

Даны числа
0, 1, 2, 3, 4, 5, 6, 7, 8, 9.
Что больше: сумма или произведение?

Ответ: больше сумма, потому что если в числовом ряду есть хотя бы один ноль, то произведение будет равно 0.

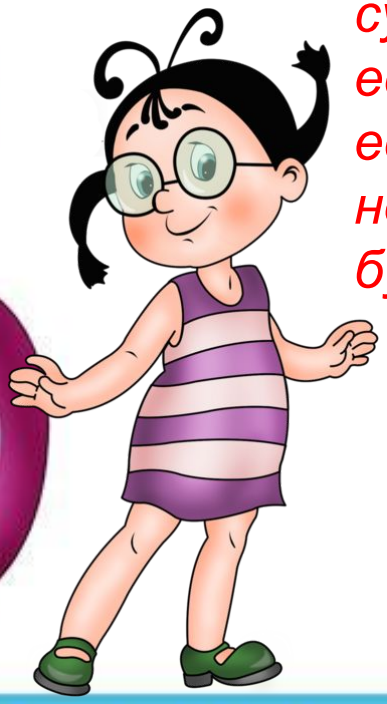

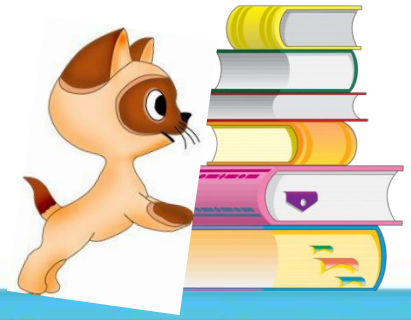

Угадай

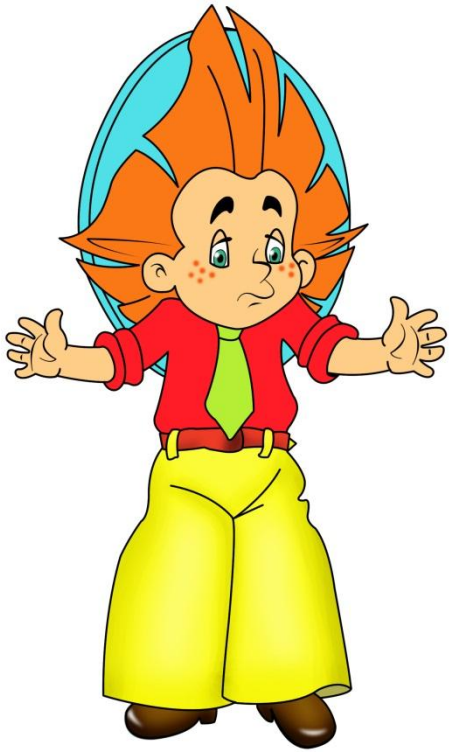

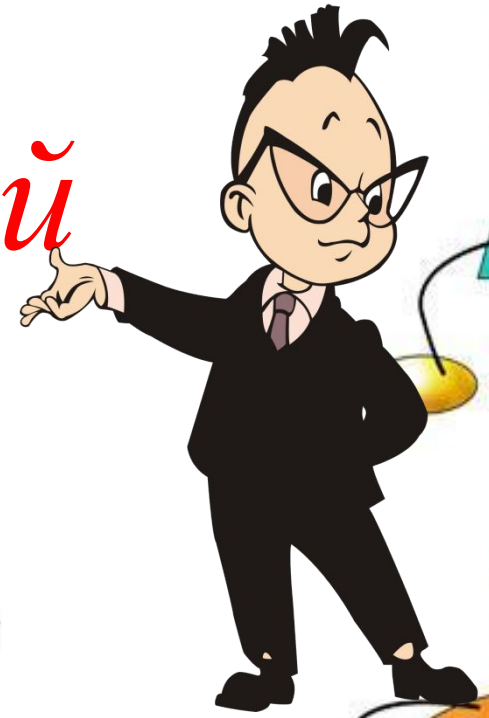

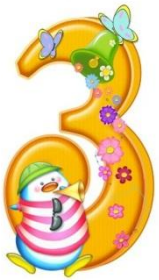

Эта цифра просто чудо.
У нее родня повсюду.
Даже в алфавите есть
У нее сестра-близнец.

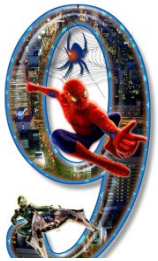

Что за цифра-акробатка?
Если на голову встанет,
Ровно на три меньше станет.

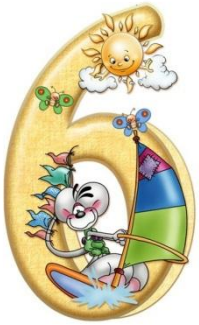

Эта цифра- хохотушка
Словно круглая ватрушка.
У неё смешное брюшко,
А над брюшком завитушка.

Вид её – как запятая.
Хвост крючком, и не секрет:
Любит всех она лентяев,
А её лентяи – нет.

Не похож он на пятак,
Не похож на бублик,
Круглый он, да не дурак,
С дыркой, да не бублик.

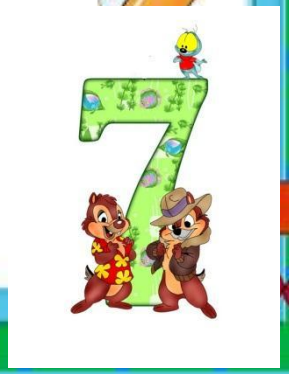

Я такую кочергу
Сунуть в печку не смогу.
Про нее известно всем,
Что она зовется …

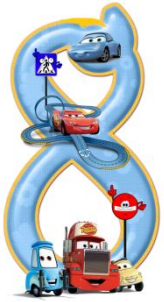

Цифра с виду как игрушка -
Неваляшка-погремушка.
Не удариться ей оземь.
Всем понятно - это...

Едет ручка вдоль листа
По линеечке, по краю -
Получается черта,
Называется ...

Прямая

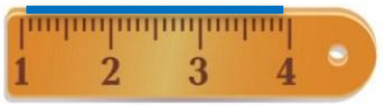

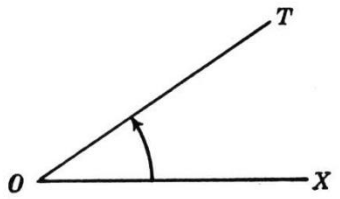

Он и острый, да не нос,
И прямой, да не вопрос,
И тупой он, да не ножи
Что еще таким быть

КРОССВОРД

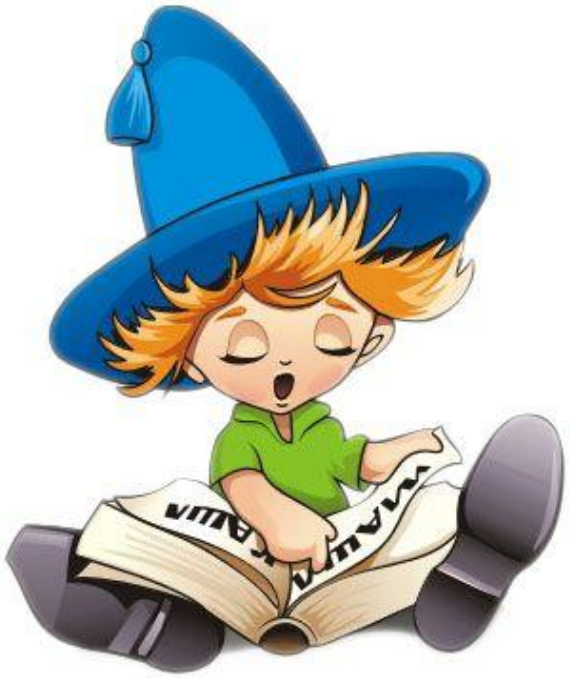

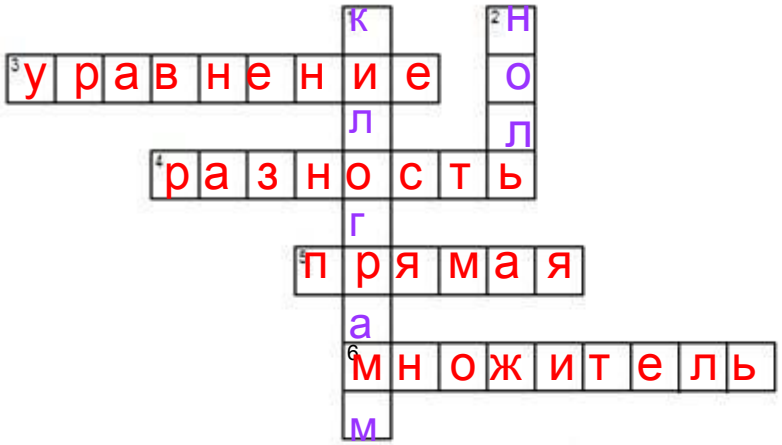

По горизонтали:

3)Равенство , содержащее букву?

4)Результат вычитания?

5)Так называется линия, которую мы проводим по линейке.

6)Один из участников умножения?

По вертикали:

1)В чём измеряется вес фруктов?

2)На какую цифру делить невозможно?

Логические задания

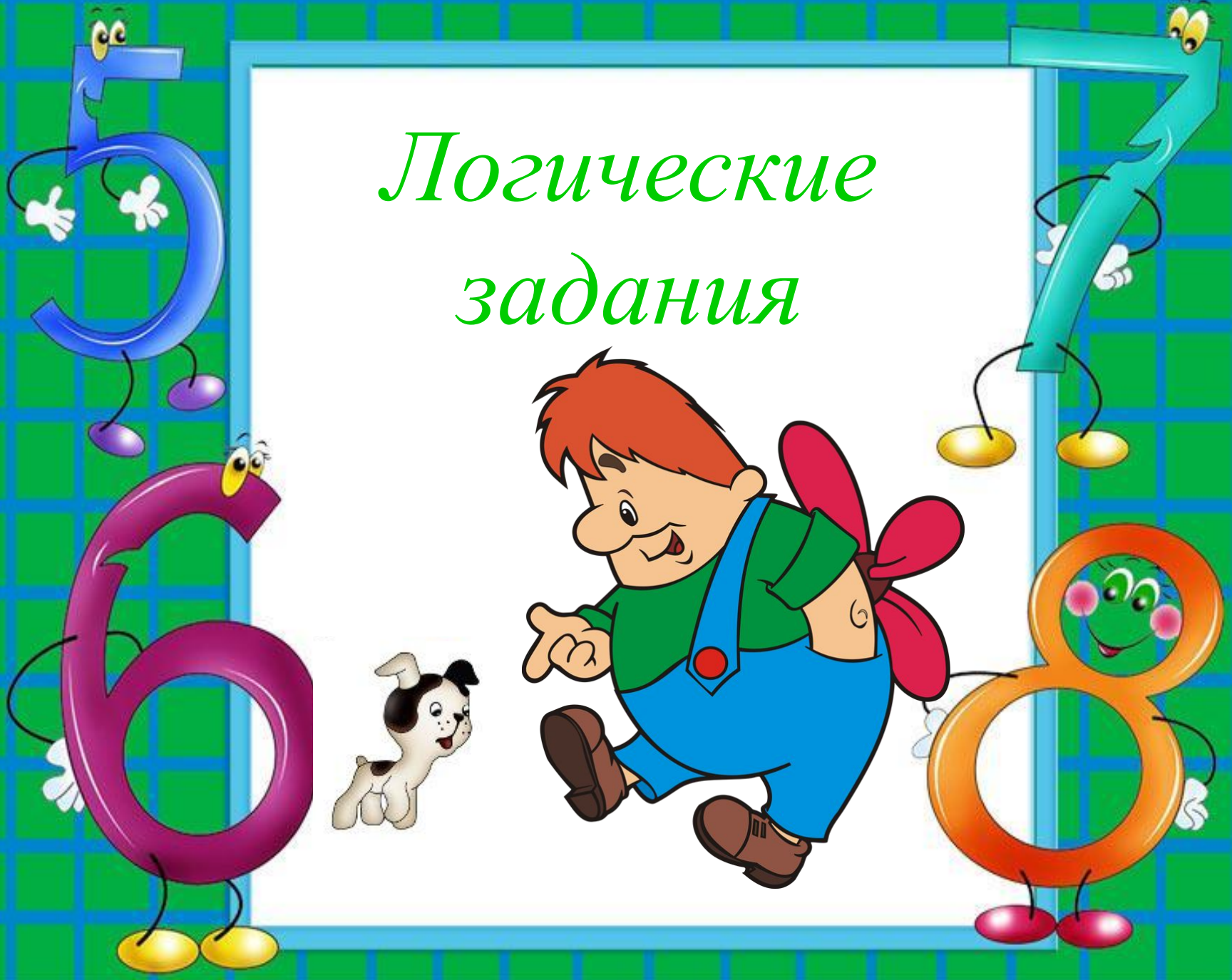

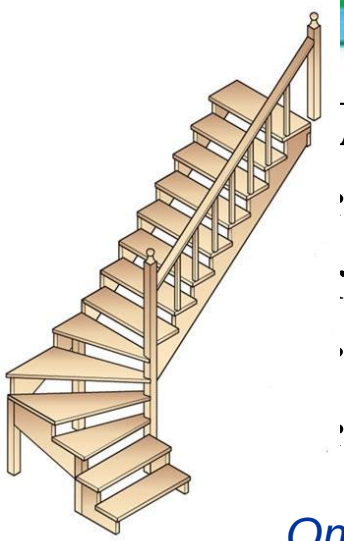

Лестница состоит из 15 ступенек . Подумай, на какую ступеньку надо встать , чтобы быть на середине лестницы?

Ответ: середина лестницы на 8 ступеньке.

В очереди за мороженным стоит 13 человек. Федя стоит седьмым от начала очереди. Догадайся , каким по счёту он стоит от конца очереди?

Ответ:От конца очереди Федя стоит тоже седьмым.

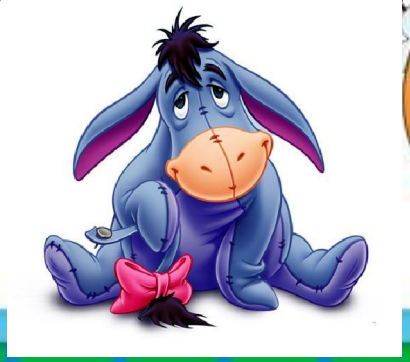

5шт.

Во дворе куры. У всех кур 10 ног. Сколько кур во дворе?

3шт.

У Миши 3 пары варежек.Сколько варежек на левую руку?

4маль-чика

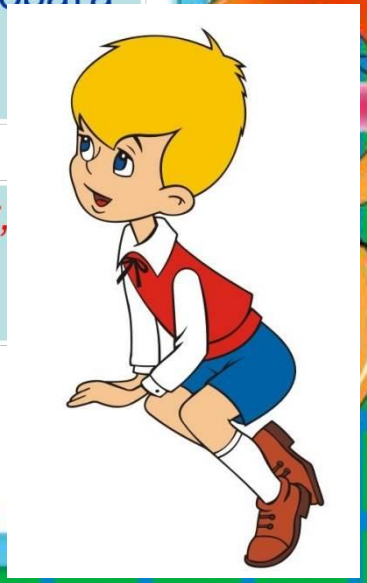

У Иванушки-дурачка были 3 брата и 3 сестры. Сколько в семье мальчиков?

9ча-шек

Мама поставила на стол 9чашек, них перевернула 2чашки.Сколько чашек стало на столе?

Да, путь познания не гладок.

Но знаем мы со школьных лет,

Загадок больше ,чем разгадок ,

И поискам предела нет.

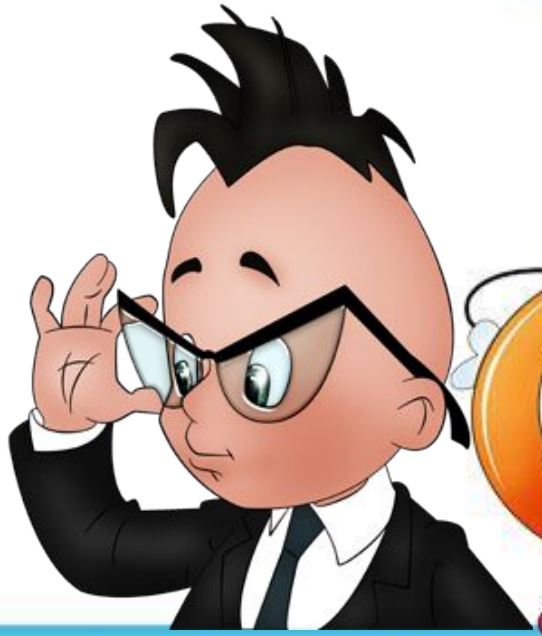

МОЛОДЕЦ!

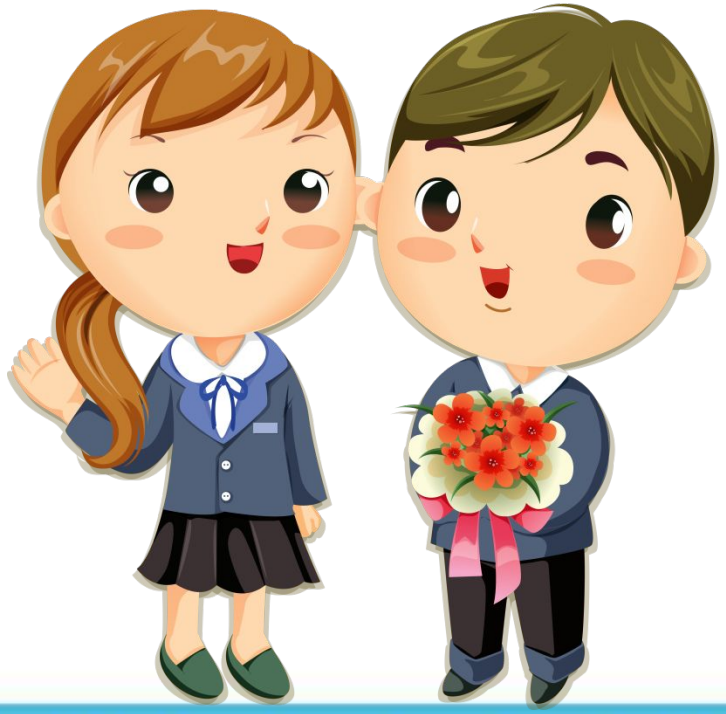