«Свои способности человек может узнать, только попытавшись применить их на деле»

Сенека

ЭЛЛИПС

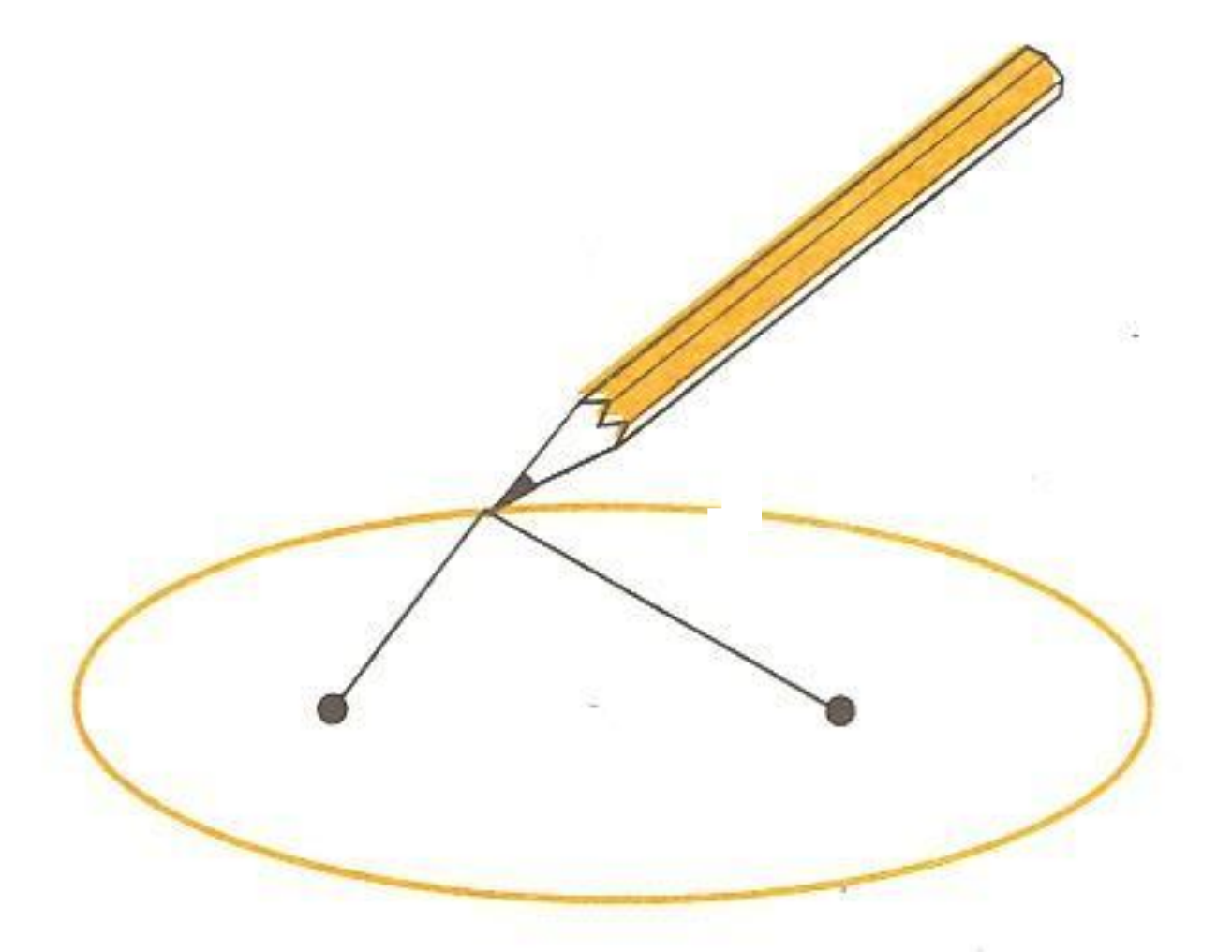

1

ГИПЕРБОЛА

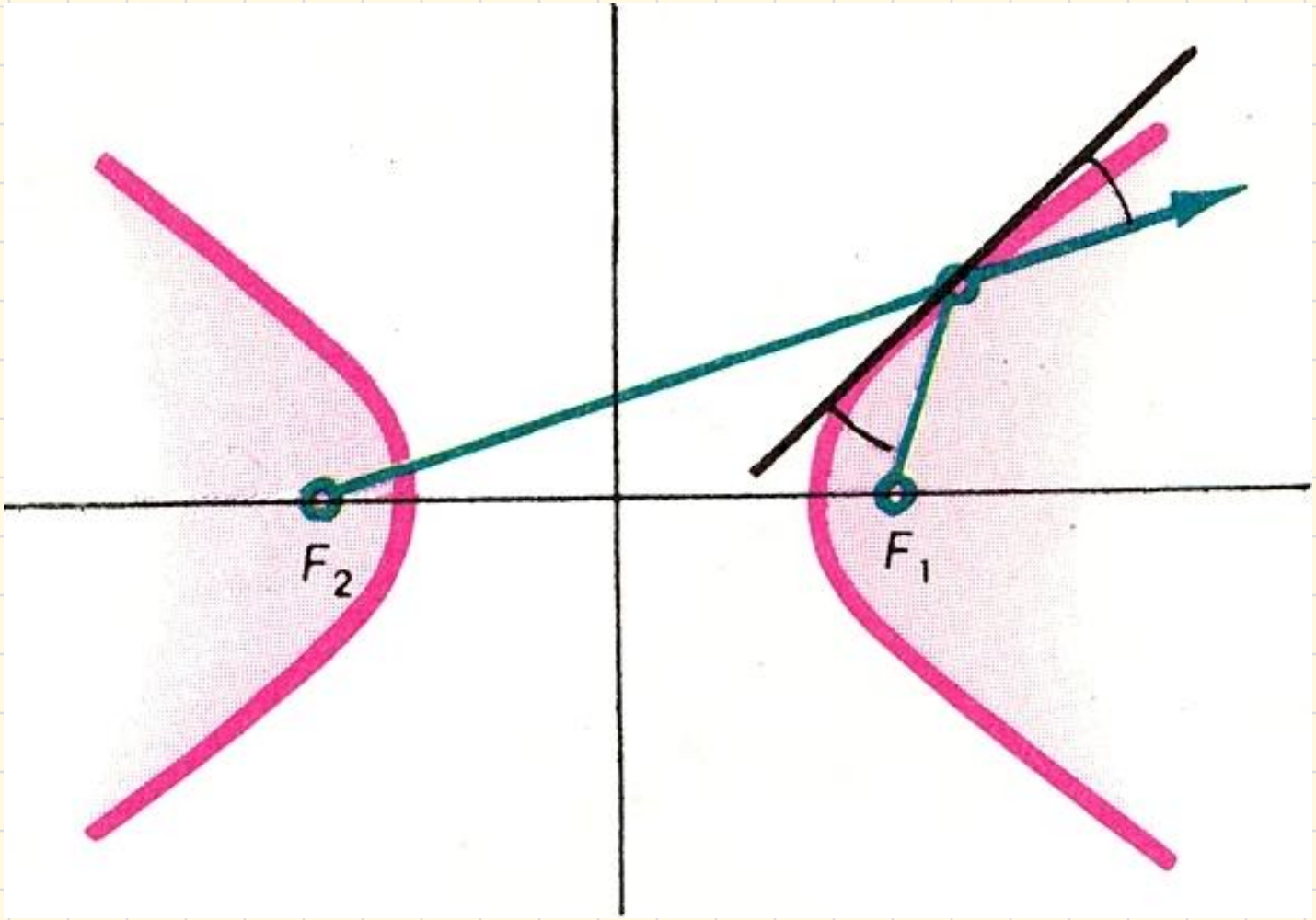

2

ПАРАБОЛА

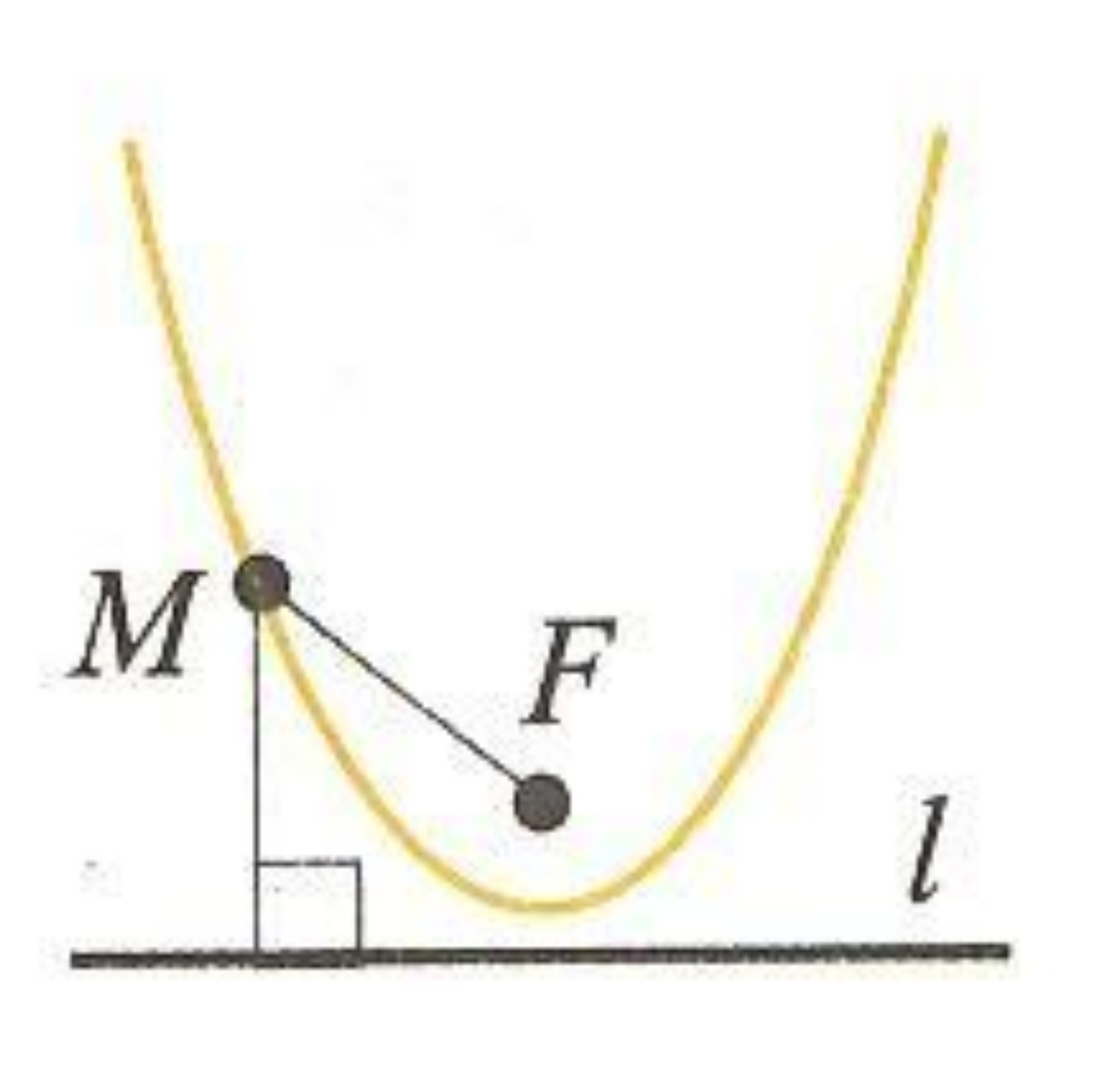

3

СПИРАЛЬ АРХИМЕДА

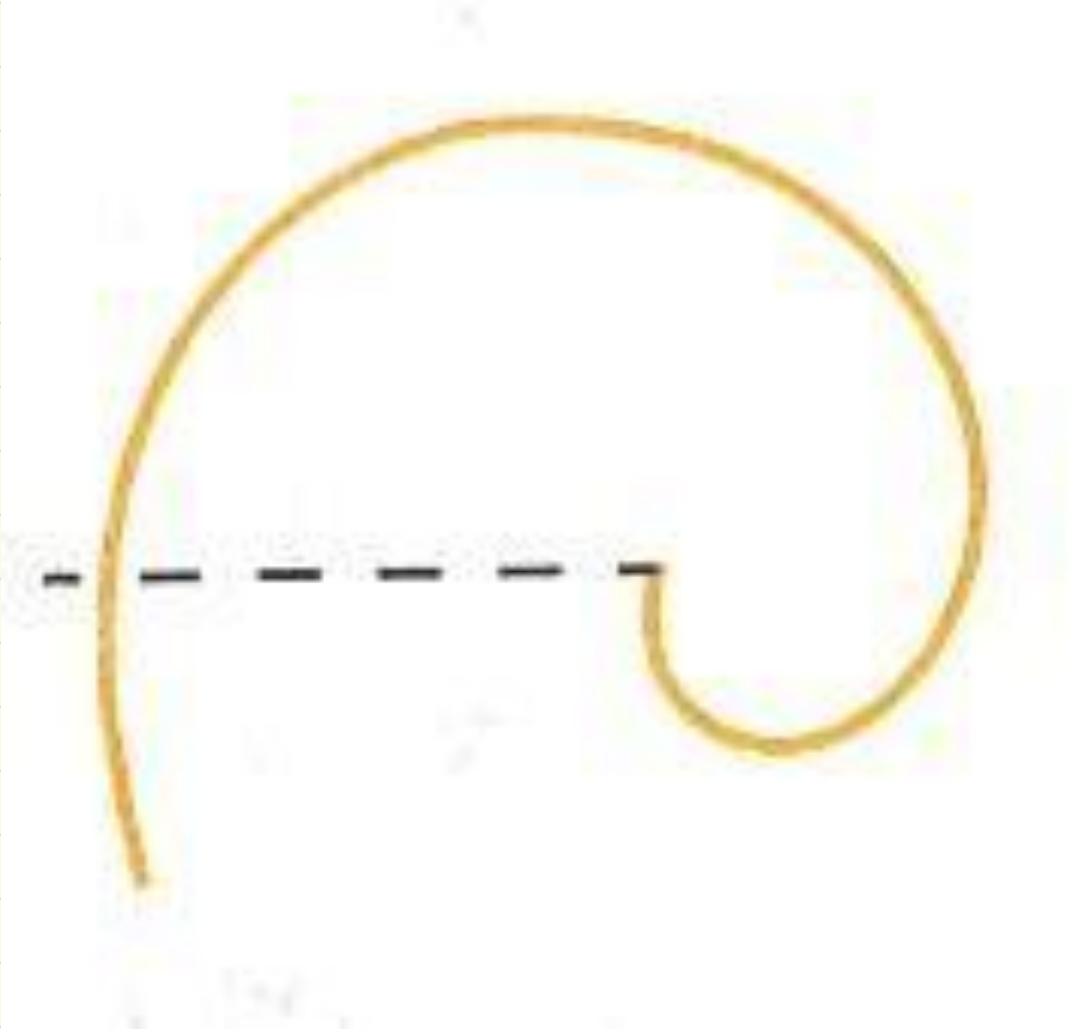

4

СИНУСОИДА

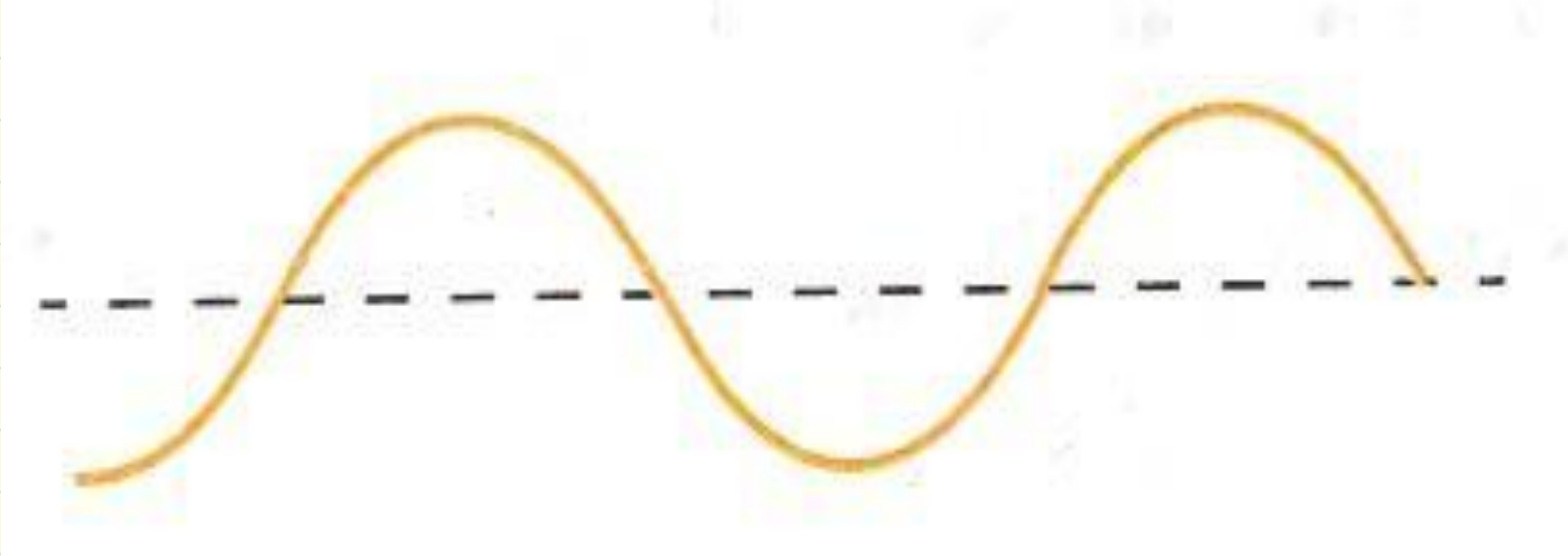

5

ЦИКЛОИДА

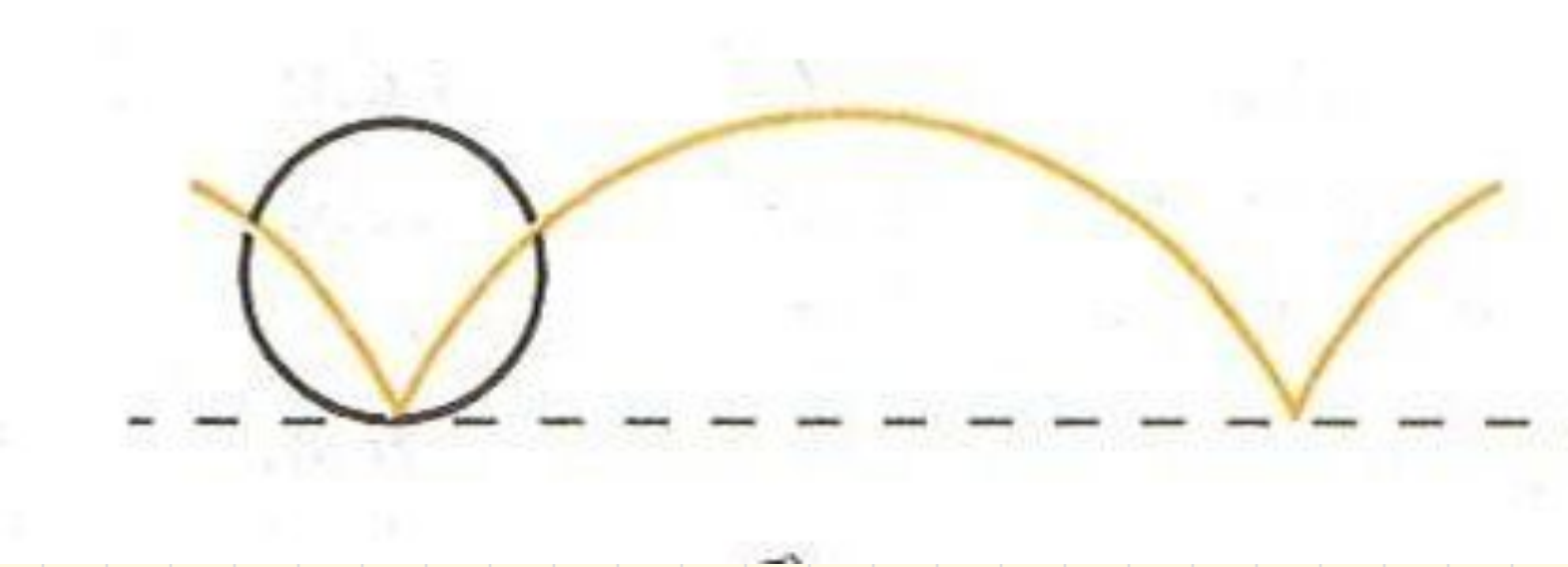

6

КАРДИОИДА

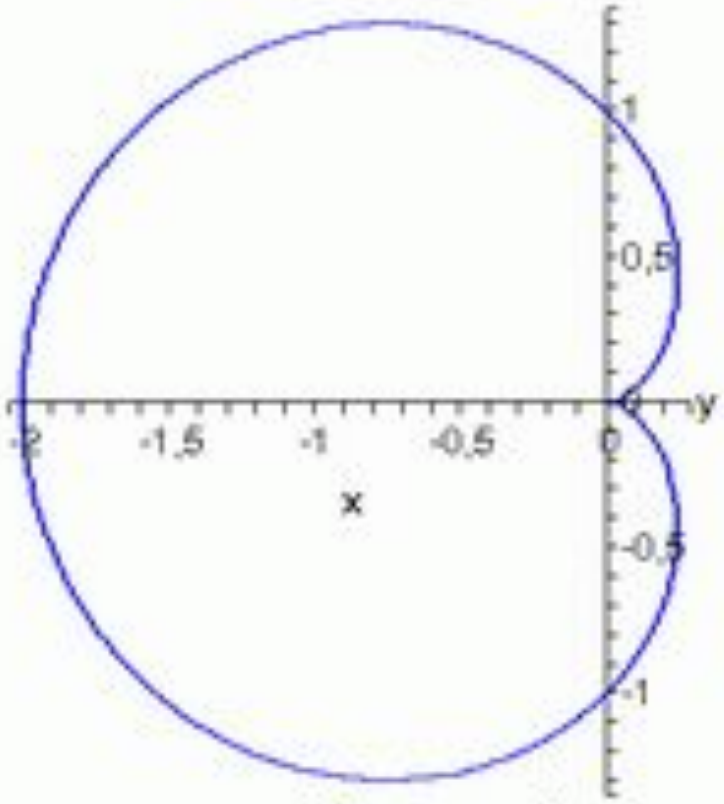

$r = a(1 - \cos\varphi)$

7

ГИПОЦИКЛОИДА

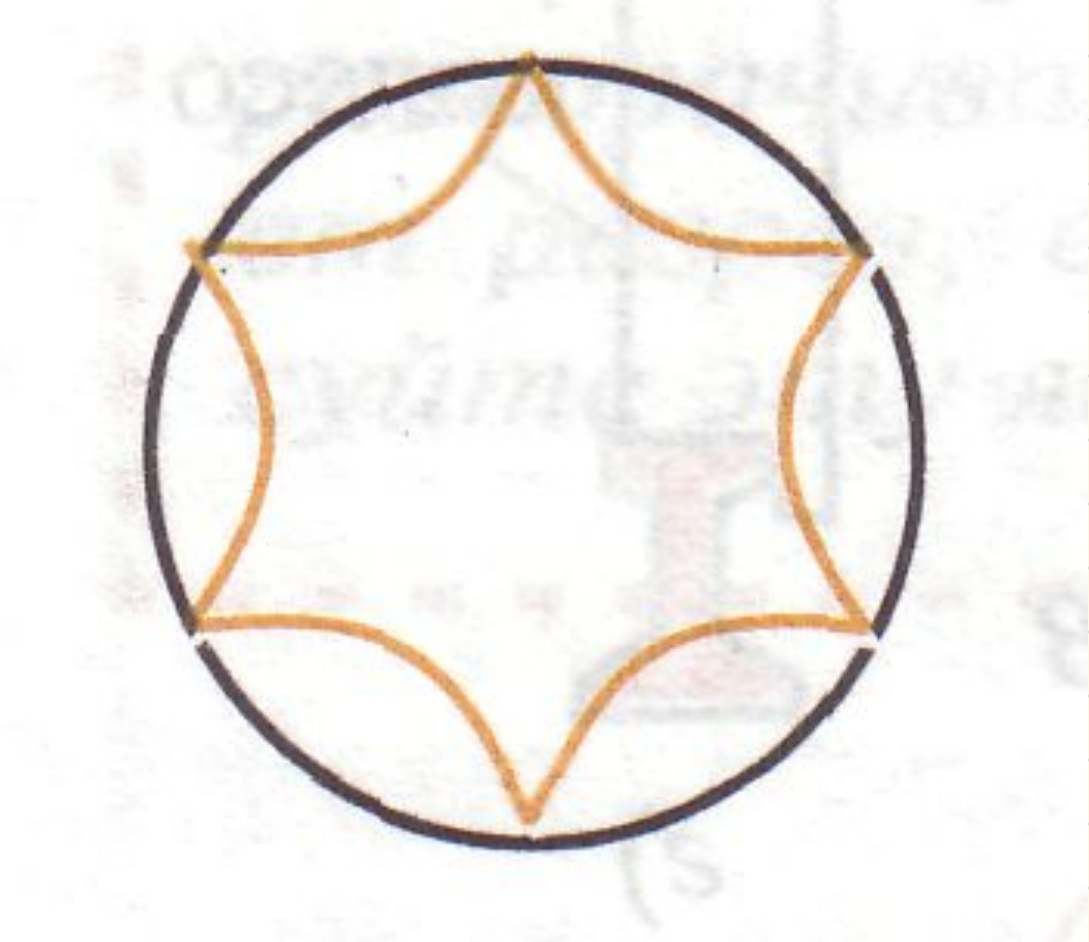

8

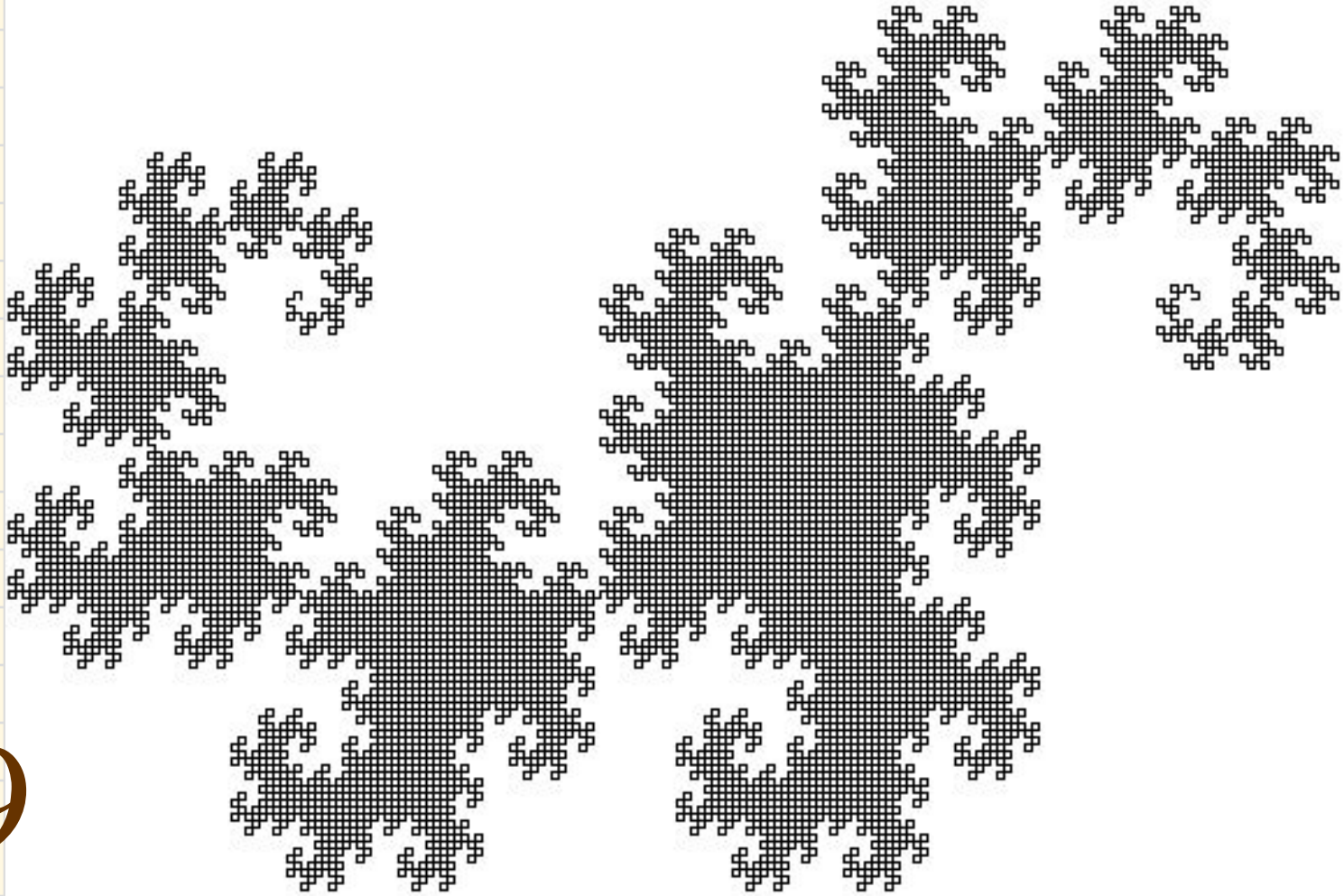

9

Кривая дракона

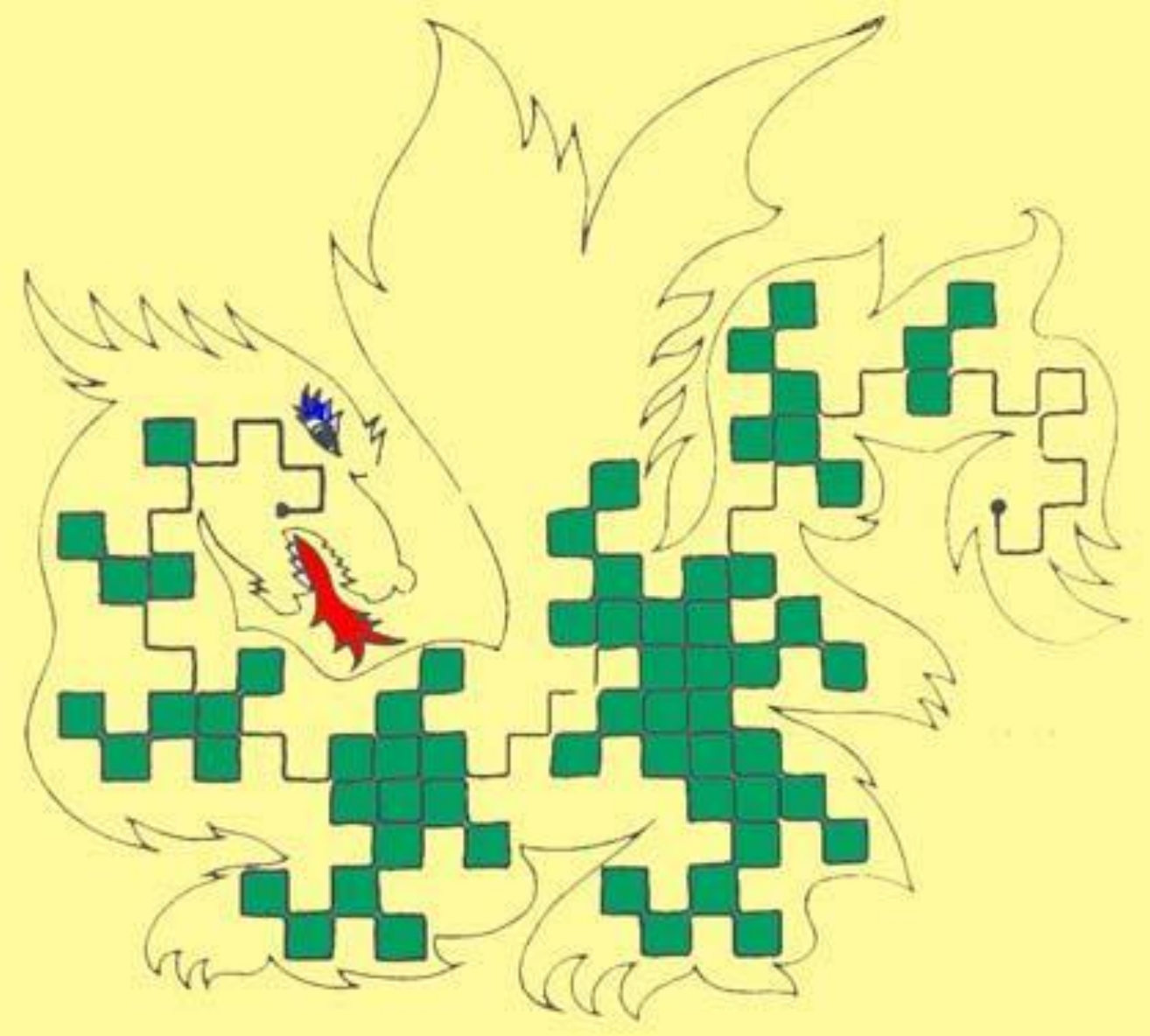

16.12.08 **Классная работа.**

Кривая дракона.

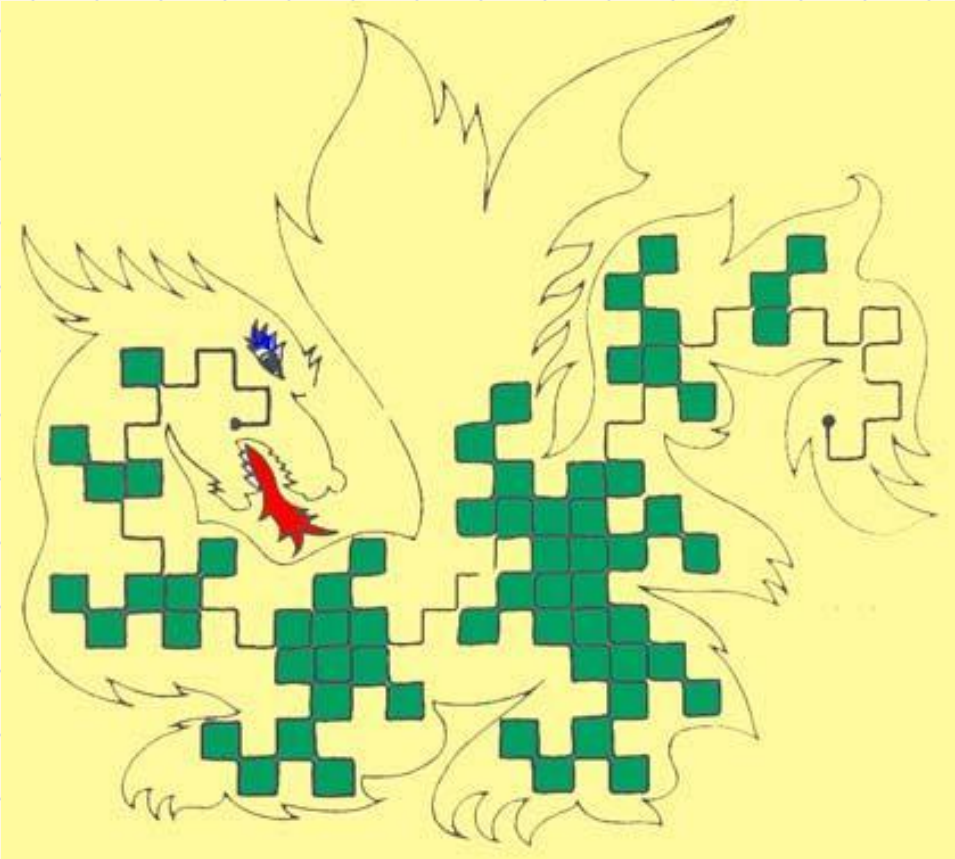

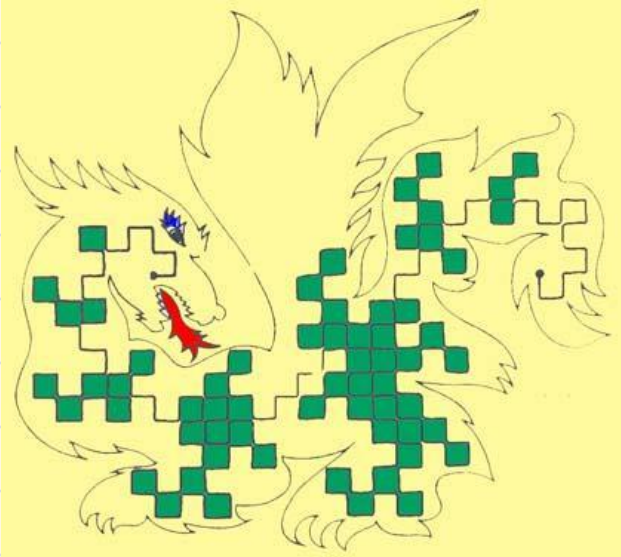

Кривая, изображенная на рисунке, называется «**кривая дракона**».

Кривая заключена внутри дракона и своими изгибами обрисовывает его контур.
Люди, видевшие драконов, подтверждают, что они выглядят именно так.

Придумал ее физик **Джон Хейуэй**, а подробную теорию разработали Хартер, Хейуэй.

Кривая дракона впервые была описана в популярной литературе в журнале **Scientific American в 1967** году.

Заметка о ней появилась в колонке «**Математические игры**».

Первоначально использовалось полное название кривой «**дракон Хартера – Хейтуэя**». В дальнейшем стали говорить просто о кривой дракона.

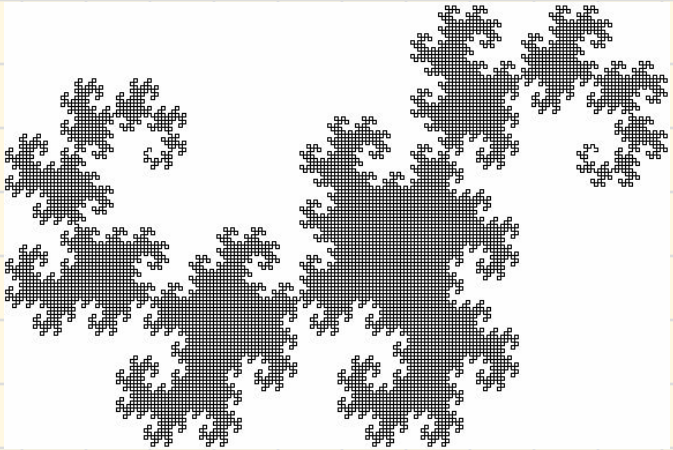

1 СПОСОБ Складывание бумажной полоски

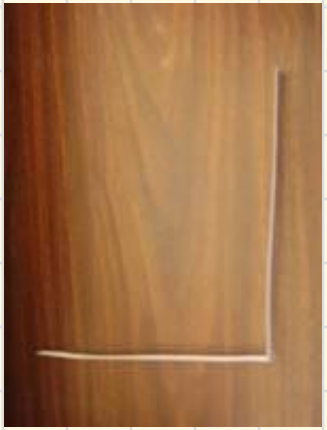

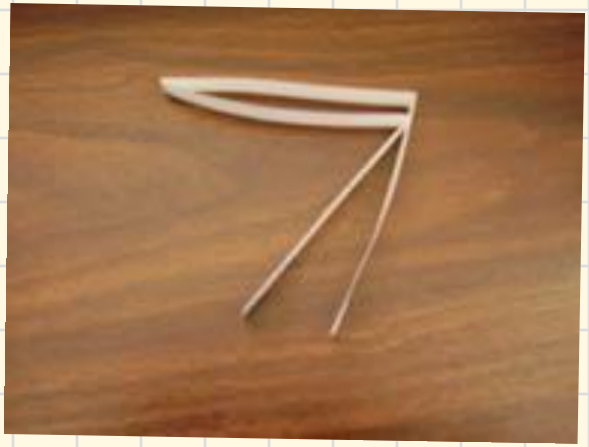

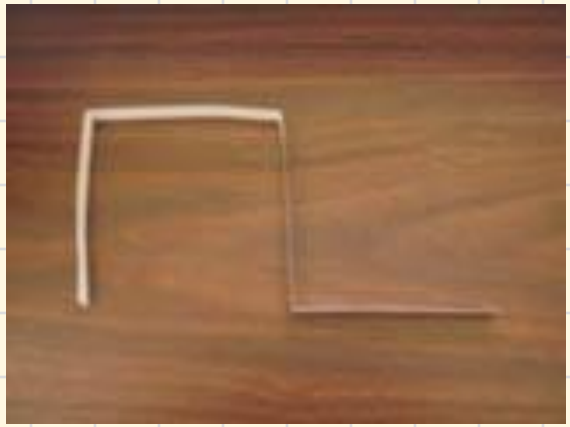

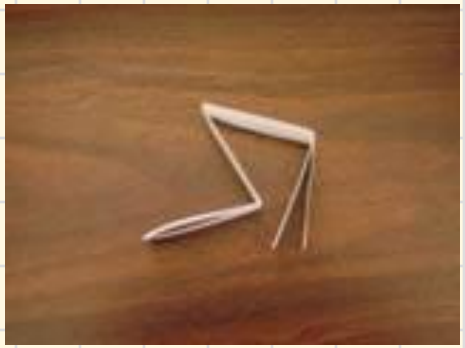

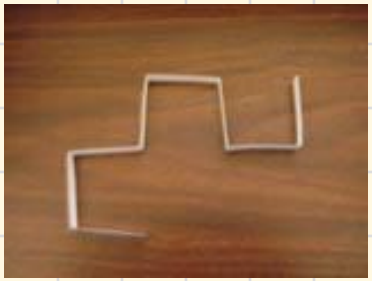

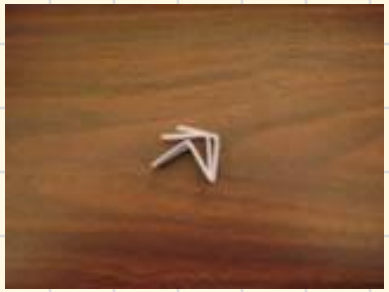

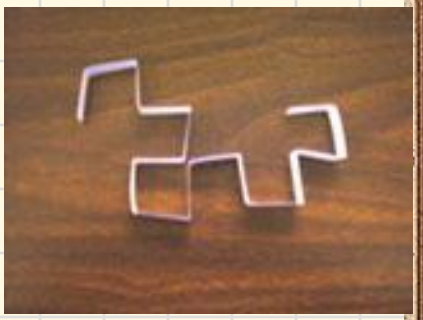

2 СПОСОБ Геометрические построения

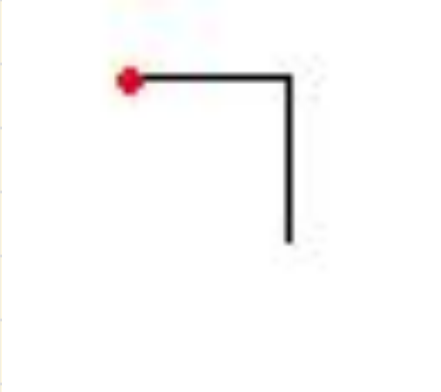

2 СПОСОБ Геометрические построения

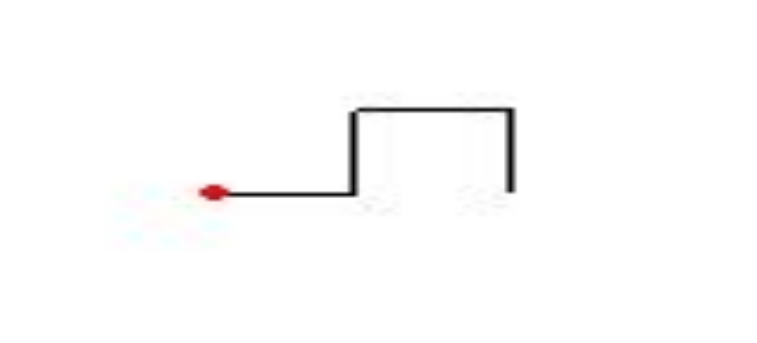

2 СПОСОБ Геометрические построения

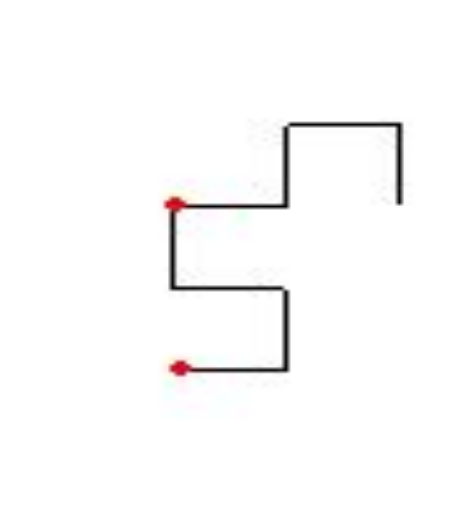

2 СПОСОБ Геометрические построения

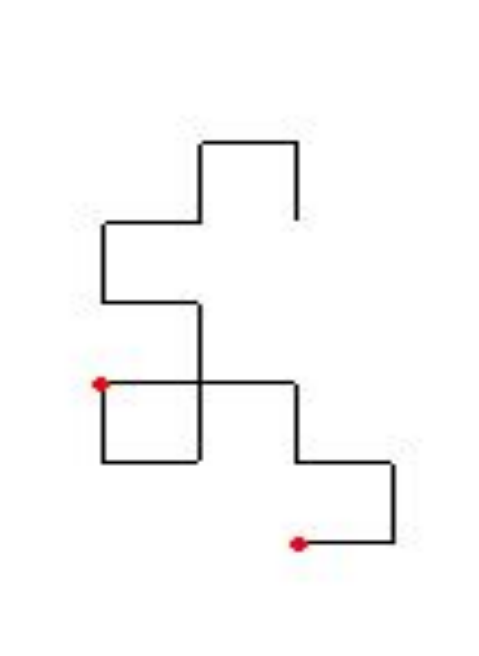

2 СПОСОБ Геометрические построения

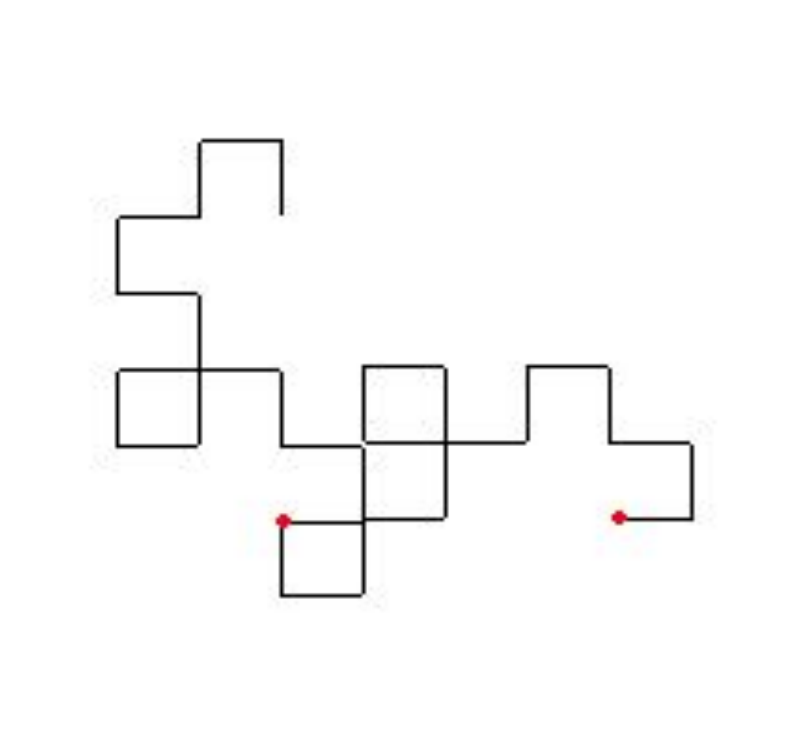

2 СПОСОБ Геометрические построения

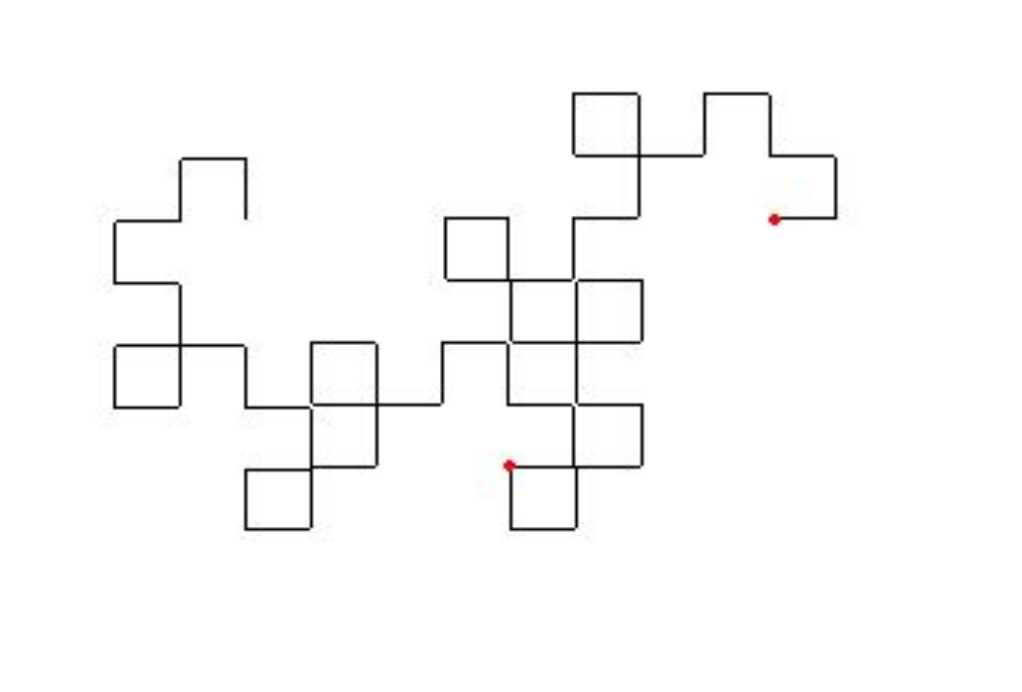

2 СПОСОБ

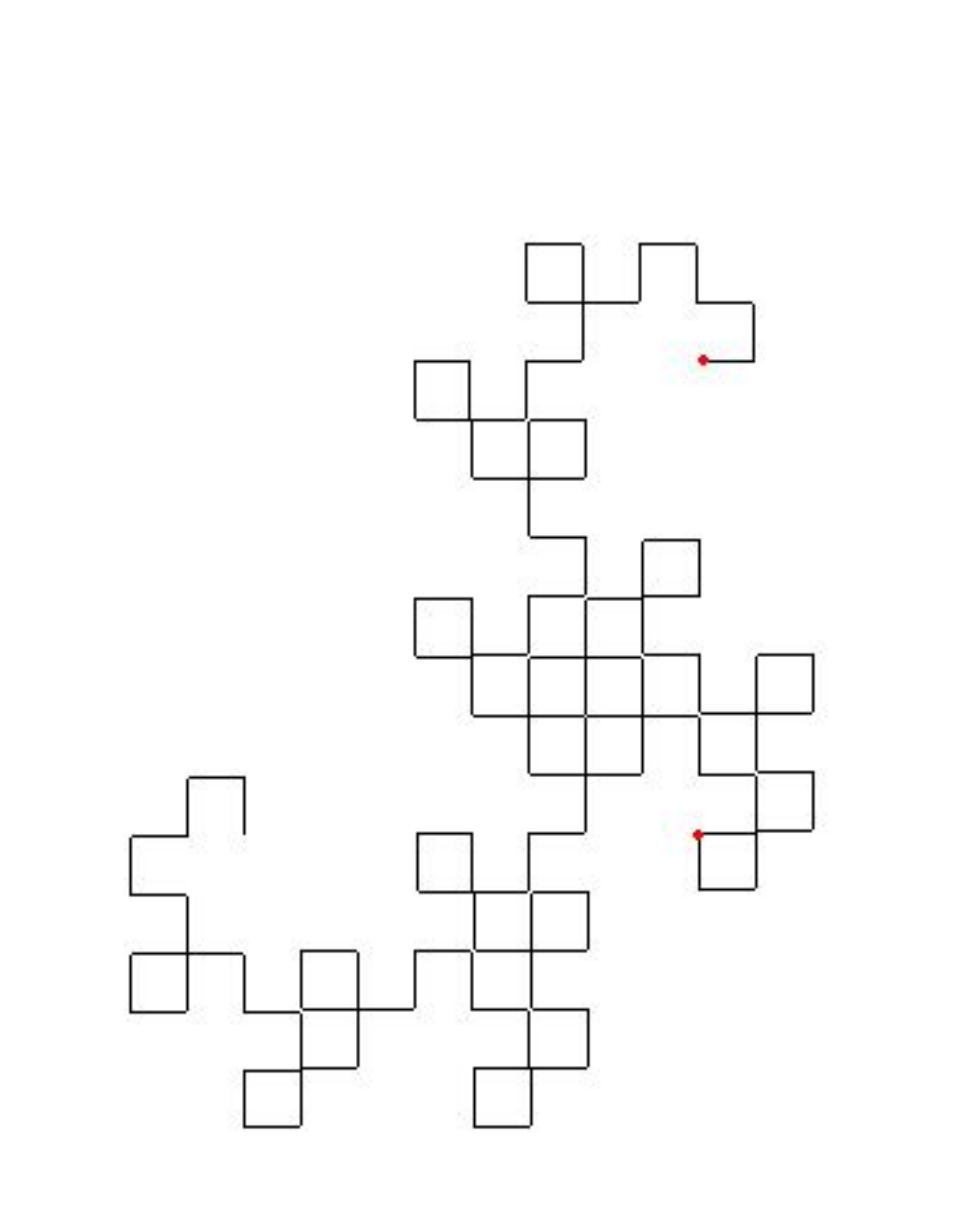

2 СПОСОБ Геометрические построения

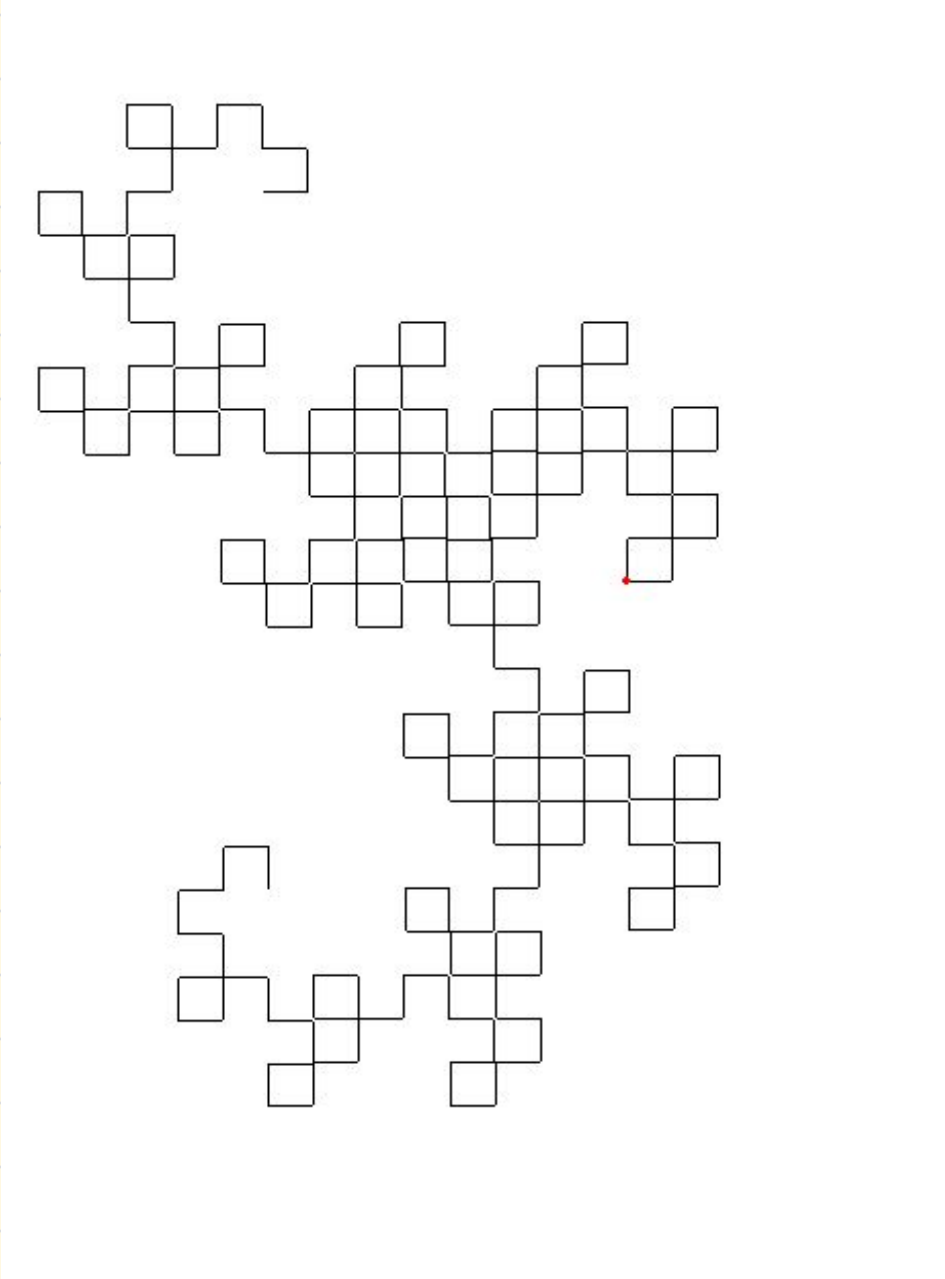

2 СПОСОБ Геометрические построения

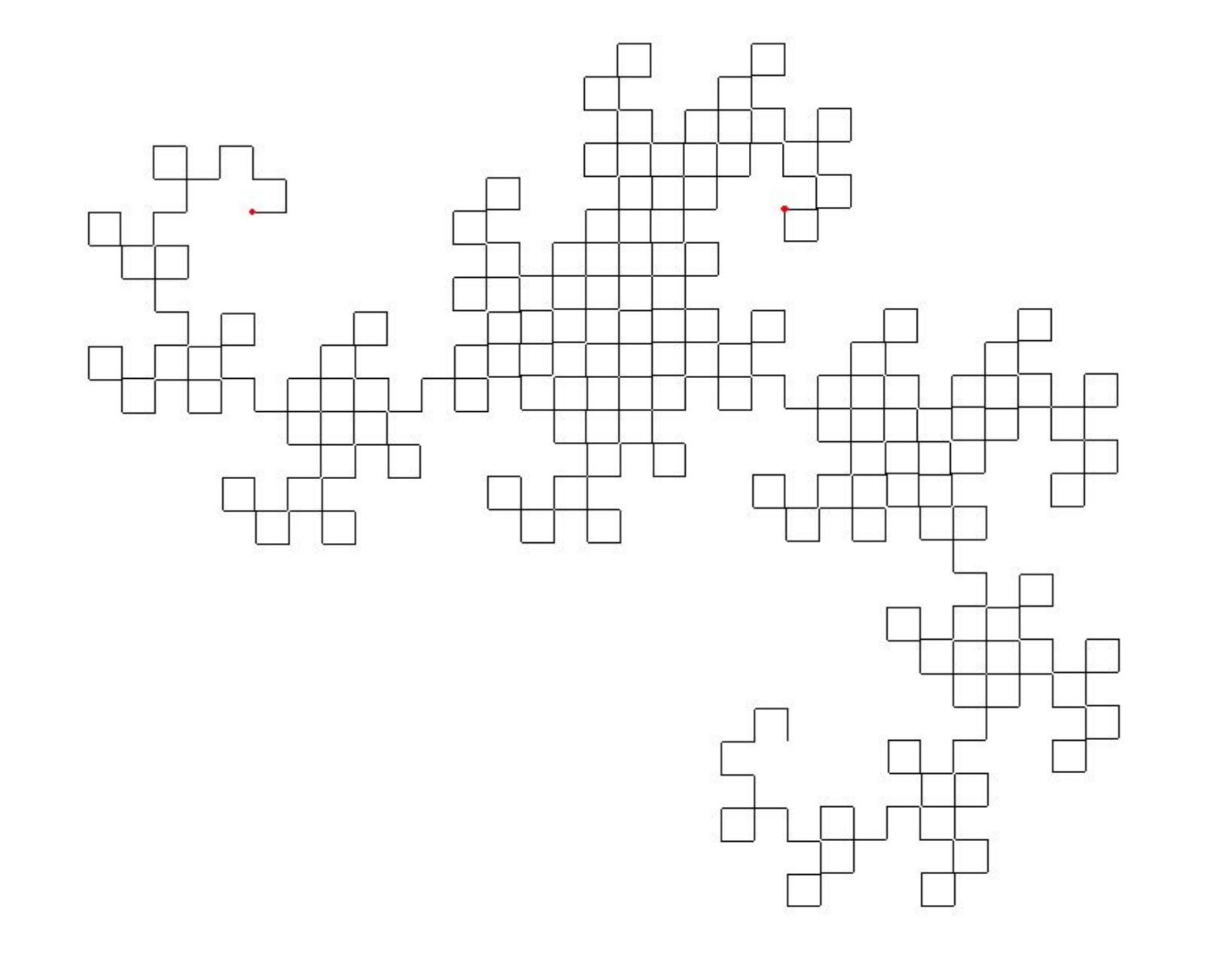

2 СПОСОБ Геометрические построения

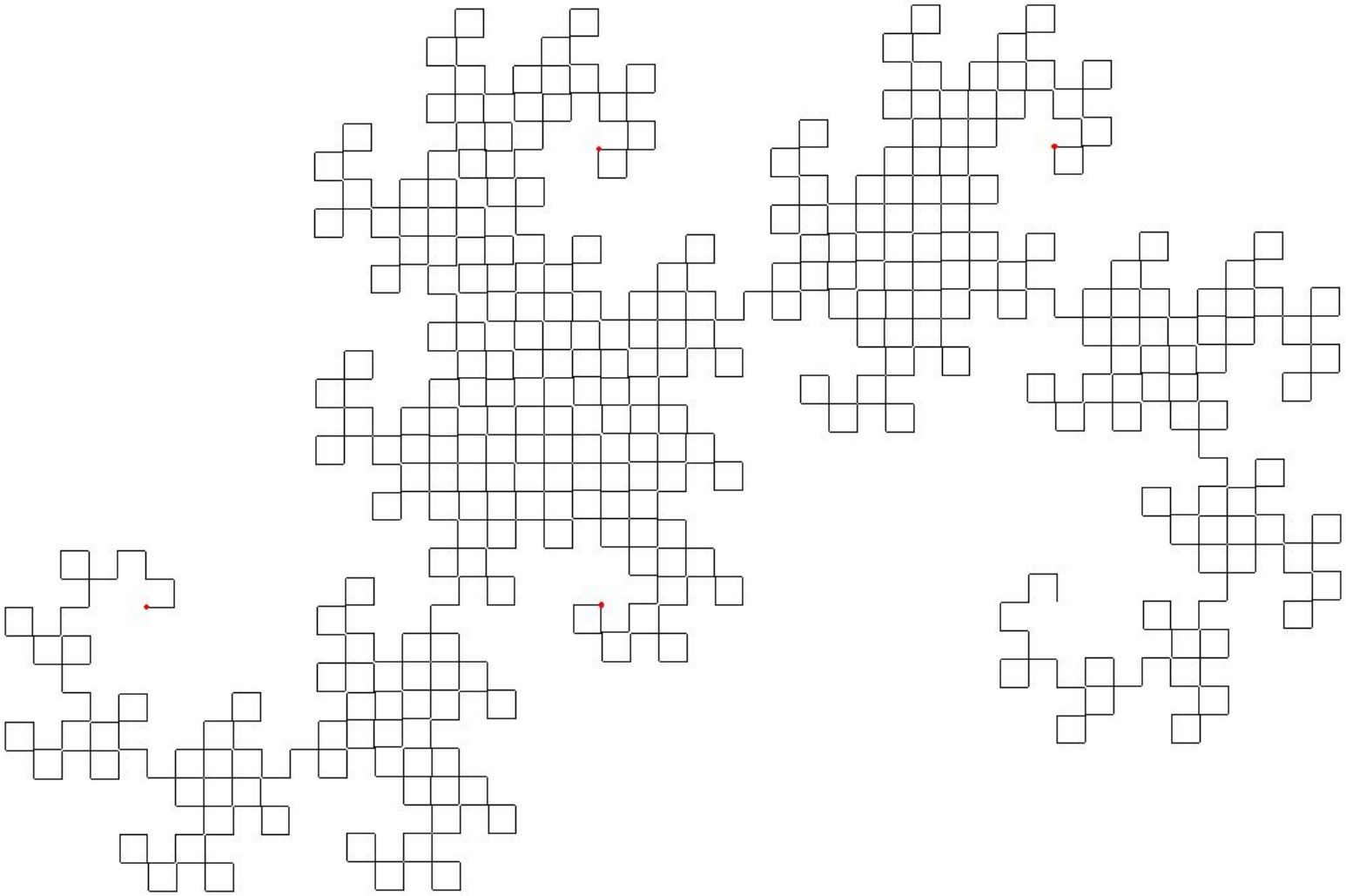

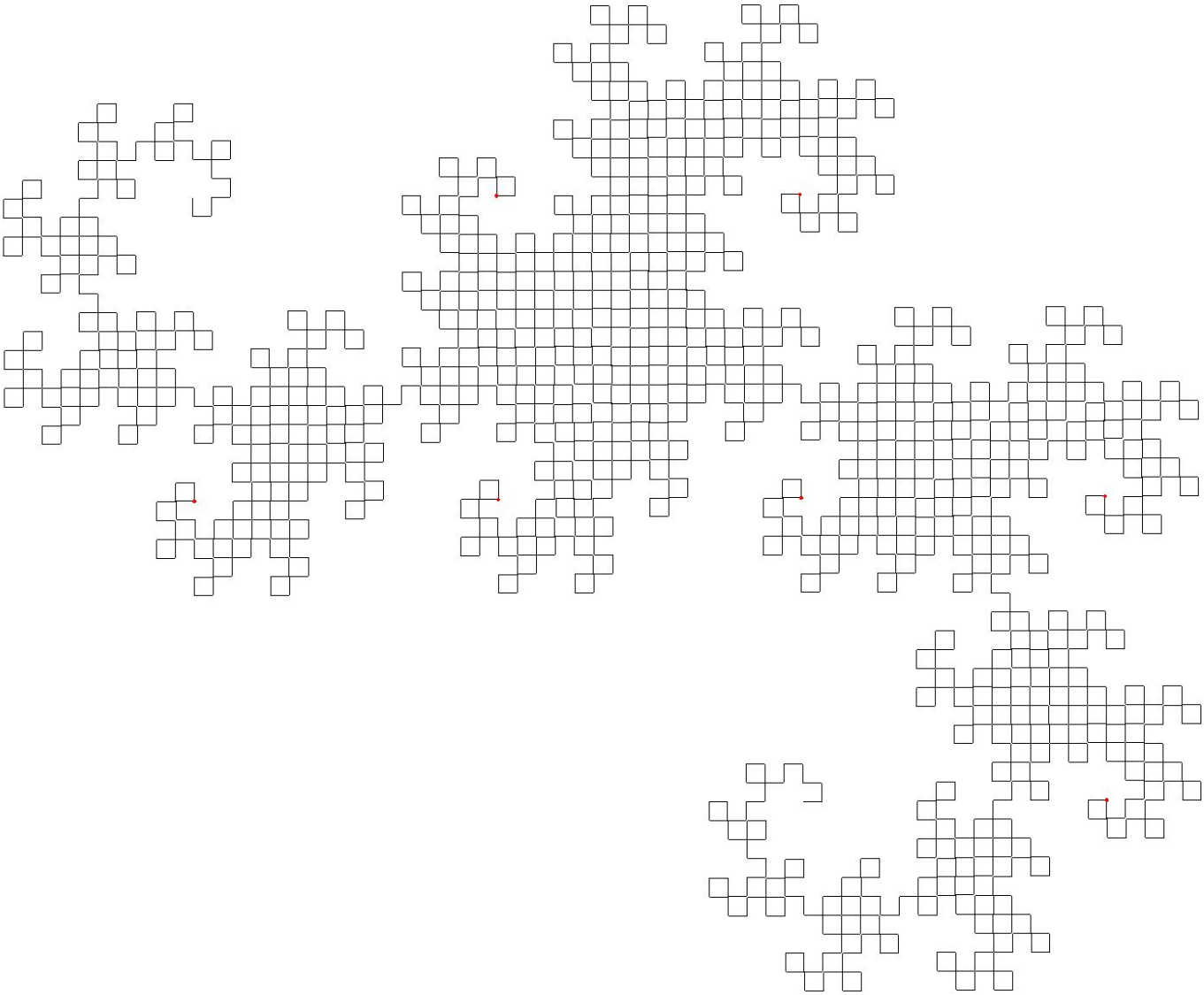

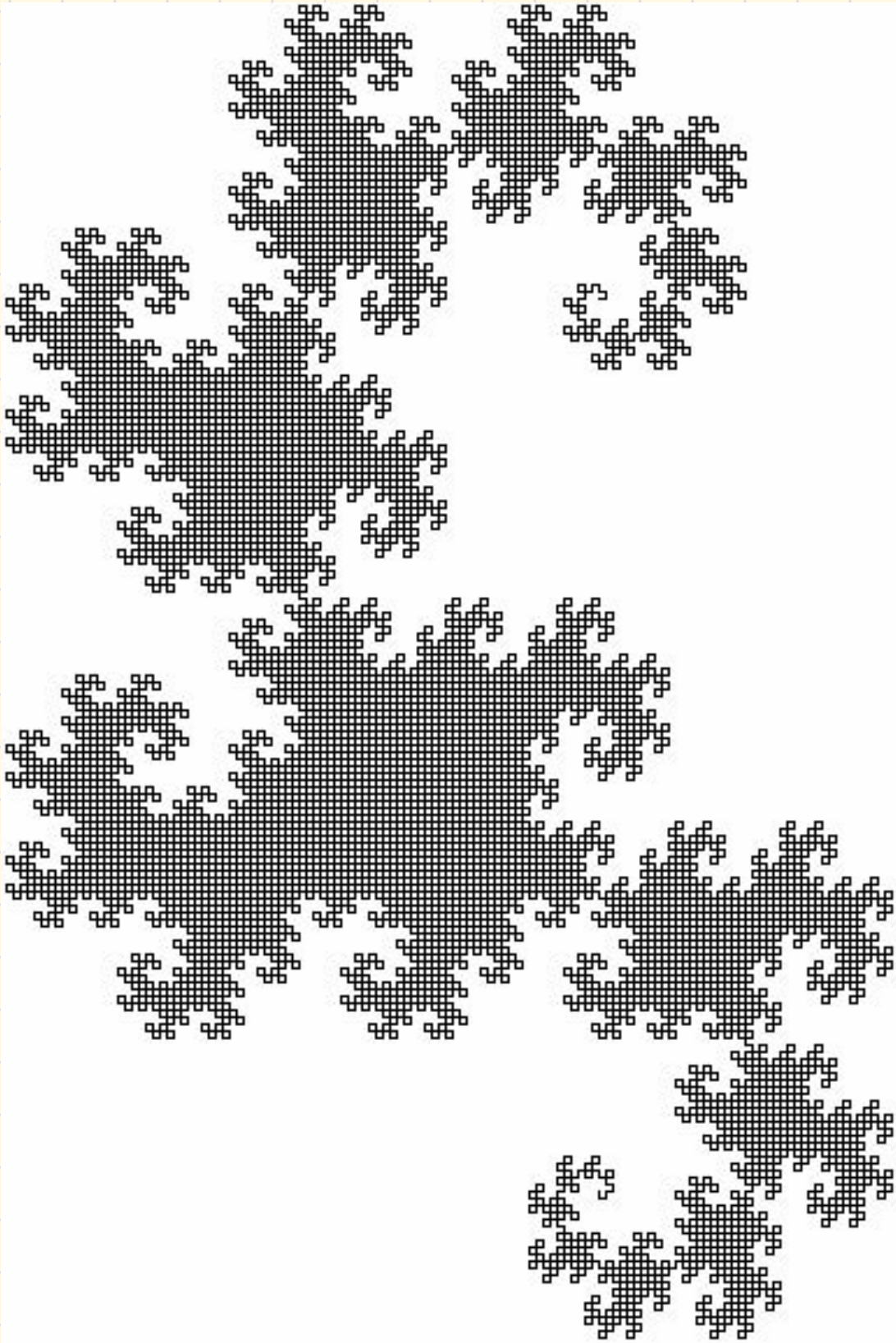

СТРОКА ГЛАВНОГО МЕНЮ

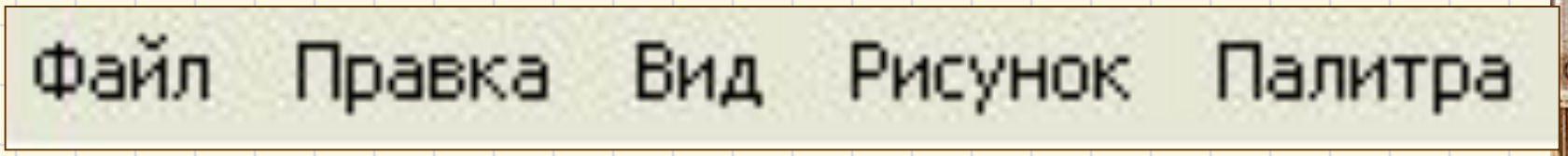

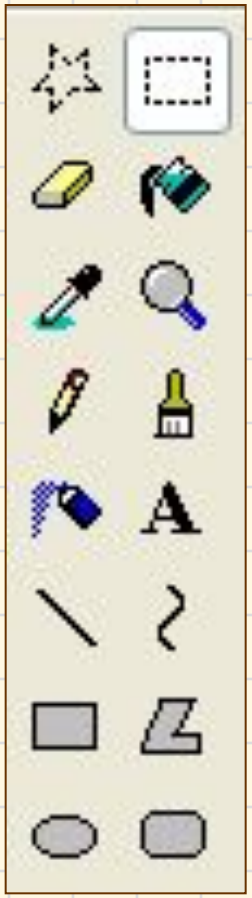

ПАНЕЛЬ ИНСТРУМЕНТОВ

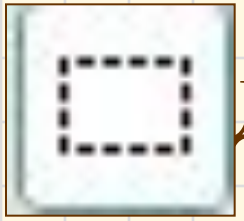

кнопка на панели инструментов

ДЕЛЕНИЕ

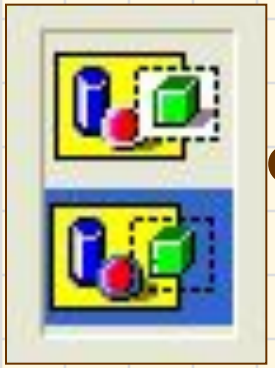

свойство инструмента «выделение»

ФОНА

Все действия можно выполнять только с выделенным объектом!

команда **ПРАВКА – КОПИРОВАТЬ**

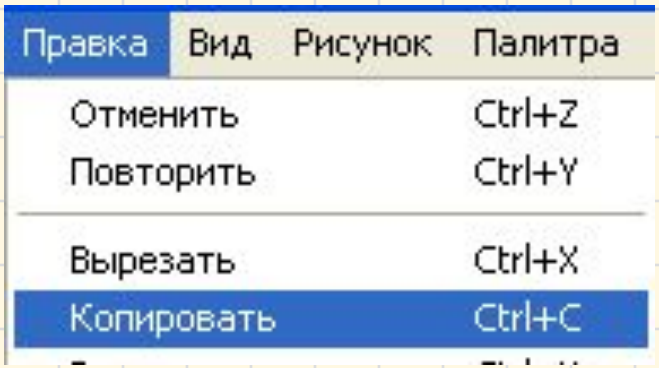

Объект помещается в БУФЕР ОБМЕНА

команда **ПРАВКА – ВСТАВИТЬ**

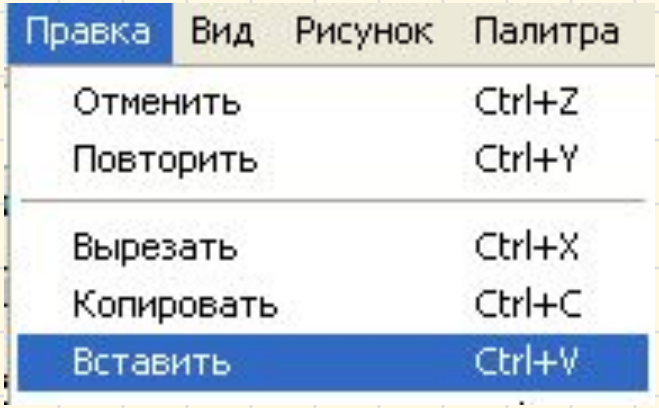

Объект появляется в верхнем левом углу рабочего поля

РИСУНОК - ОТРАЗИТЬ / ПОВЕРНУТЬ

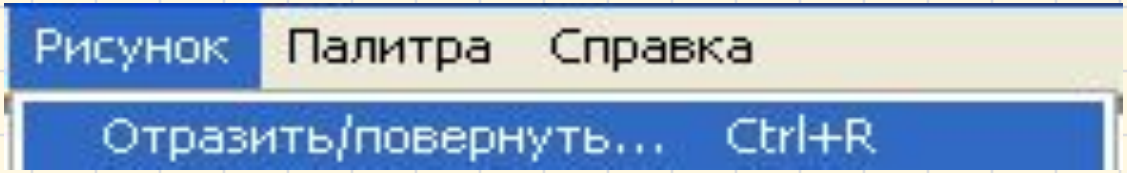

в диалоговом окне выбран поворот на угол 90 градусов

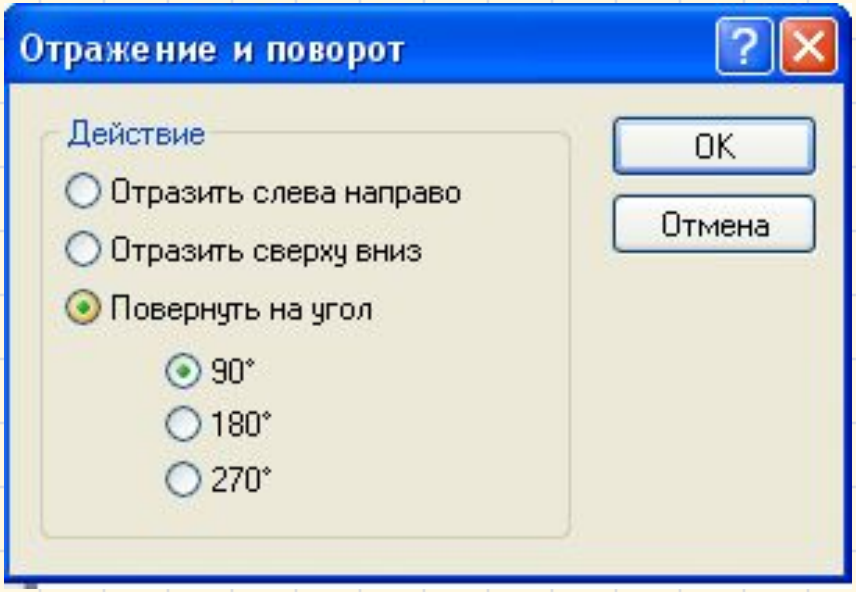

Домашнее задание

*Задание 3

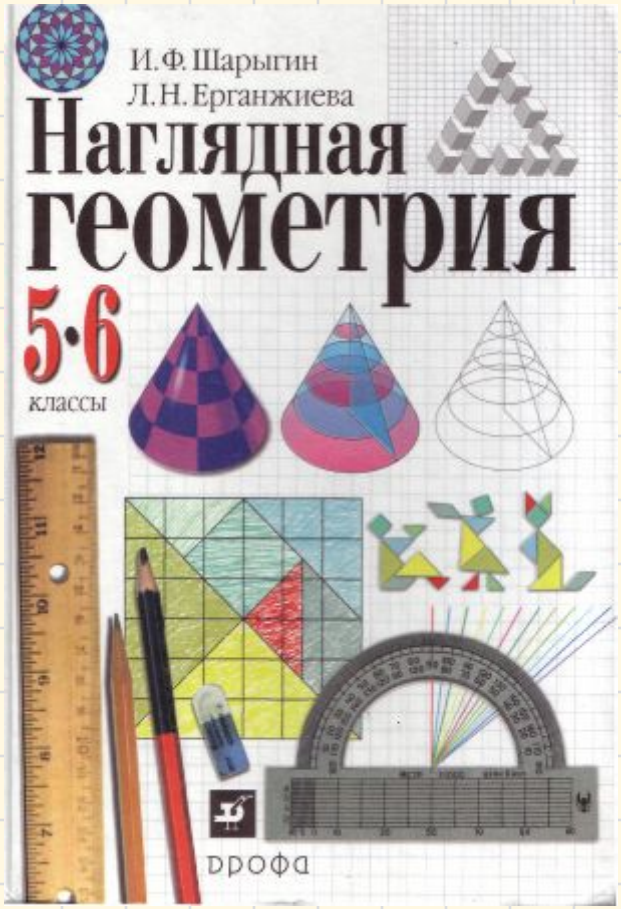

(стр. 122)*

Стр. 120

Возьмите длинную полоску бумаги, левый конец которой пометьте точкой. Сверните ее пополам, чтобы точка оказалась закрытой, а потом еще пополам (всякий раз правый конец накладываем на левый). Разверните ее теперь так, чтобы линии сгибов отчетливо выделялись, и положите на стол. Точка должна быть слева. У вас получилась полоса (рис. 220). Изгибы идут в следующем порядке: вниз — вниз — вверх. Или, вводя обозначения Н *— вниз,* В *— вверх, это запишется так:* Н Н В.

Сложите полоску три раза пополам. Получится такая полоса (рис. 221). Изгибы теперь идут так: Н Н В Н Н В В.

Сложите самостоятельно полоску четыре и пять раз и запишите, как будут чередоваться изгибы. У вас должны получиться следующие цепочки букв: при четырех сгибах
Н Н В Н Н В В Н Н Н В В Н В В
при пяти сгибах:
Н Н В Н Н В В Н Н Н В В Н В В Н Н Н В Н Н В В Н Н В В Н В В

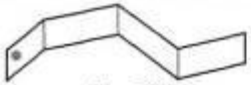

Рис. 220

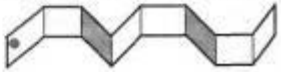

Рис. 221

Вы получили КОДЫ ДЛЯ РИСОВАНИЯ КРИВЫХ ДРАКОНА. Внимательно посмотрите на них и найдете некоторые закономерности. Например:

1) Число изгибов нечетное, причем если на каком-то шаге их было K, *то на следующем будет* $2K + 1$; *сначала* $2 \times 1 + 1 = 3$ *изгиба, затем* $2 \times 3 + 1 = 7$, *потом* $2 \times 7 + 1 = 15$ *и т. д.;*

2) в середине всегда Н, *а сгибы до этого среднего* Н *такие же, как и на предыдущем шаге;*

3) и самое главное, буквы, равноудаленные от среднего Н, *всегда различны.*

Следуя этим закономерностям, можно последовательно выписывать цепочки (коды) для полосок, сложенных любое число раз. Общее ПРАВИЛО ДЛЯ ПЕРЕХОДА ОТ ОДНОГО КОДА К ДРУГОМУ:

Берем имеющийся код, приписываем к нему букву Н *(под ней удобно поставить точку), затем выписываем в обратном порядке буквы, предшествующие этому* Н, *заменяя* Н *на* В *и наоборот (посмотрите на коды, соответствующие четвертому и пятому сгибам).*

1. Пользуясь этим правилом, напишите цепочку-код для полоски, сложенной шесть раз.

Итак, мы научились получать коды сколь угодно длинные. Но все-таки при чем здесь драконы, как следует расшифровывать эти коды для построения кривых дракона? Возьмем лист клетчатой бумаги и проведем в нем вертикальную черточку по стороне одной клетки (рис. 222, *а*). Заменим в коде букву Н на Л (левый поворот), а букву В на П (правый поворот) и продолжим проведенную черточку, следуя командам кода и поворачивая последовательно налево и направо на 90°. На рисунке 222, *б—д* изображены «дракончики», соответствующие 1, 2, 3 и 4 складываниям.

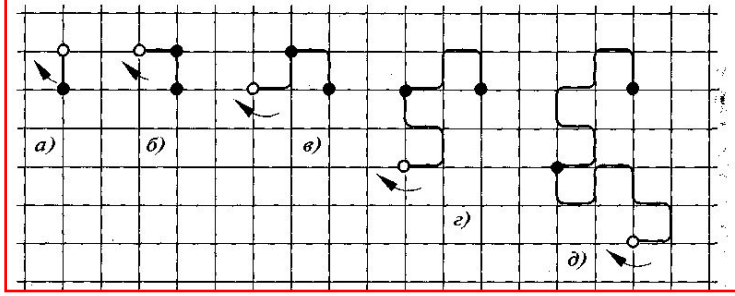

Рис. 222

Если всмотреться в эти линии, то можно увидеть, что каждую последующую можно получить из предыдущей, добавляя к ней такую же кривую, но полученную поворотом на 90° по часовой стрелке вокруг последней точки.

Повторение рисунка половины кривой при повороте на 90° (а следовательно, использование кальки для вычерчивания) можно объяснить с помощью исходной бумажной полоски. В свернутой полоске изгибы слоев повторяют друг друга. Развернем свернутую бумажную полоску, чтобы она стала двухслойной. Повернем один слой вокруг серединного сгиба на 90°.

Кривая дракона

«Свои способности человек может узнать, только попытавшись применить их на деле»

Сенека

—