Рельєф Євразії

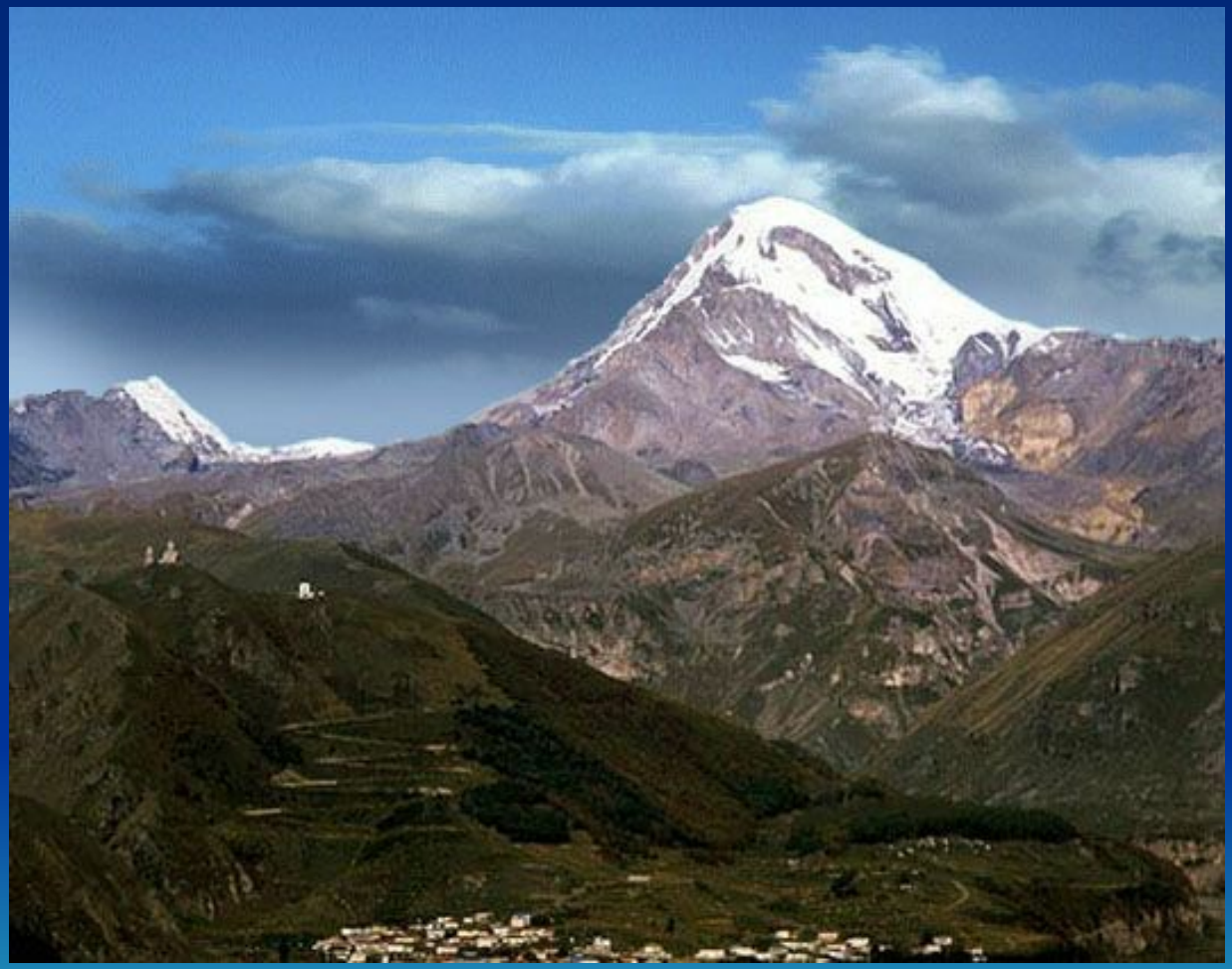

Географія 7 клас

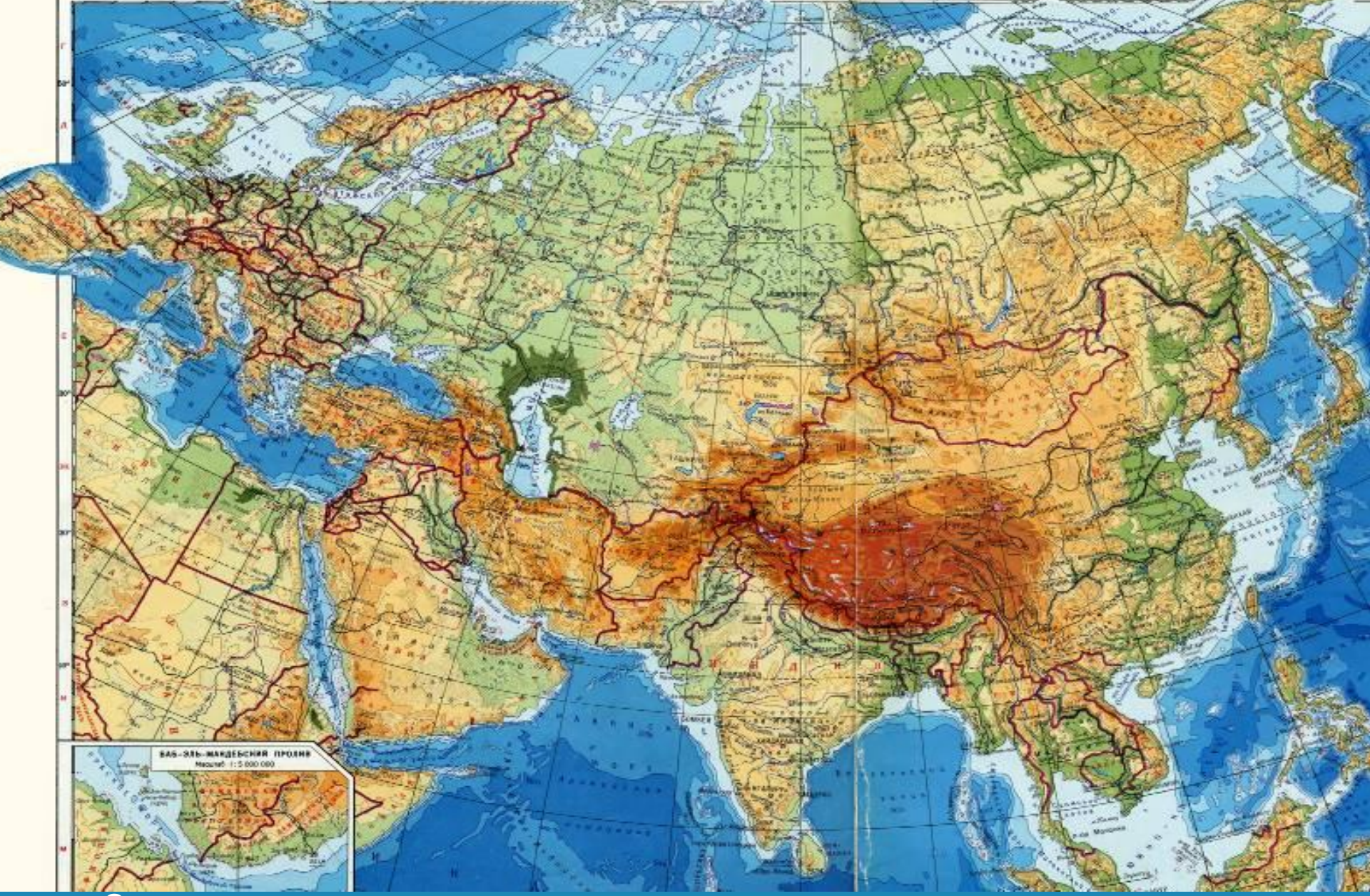

Завдання:

Розгляньте фізичну карту Євразії

Які форми рельєфу наявні в Євразії

Рельєф Євразії

Рівнини > Гори

Які ви знаєте?

1. ***Західно - Сибірська***
2. **Аравійське**
3. **Середньосибірська**

Найнижче місце на материку?

Мертве море -410 м

Які ви знаєте?

Уральські

Скандинавські

Кавказькі

Гімалаї

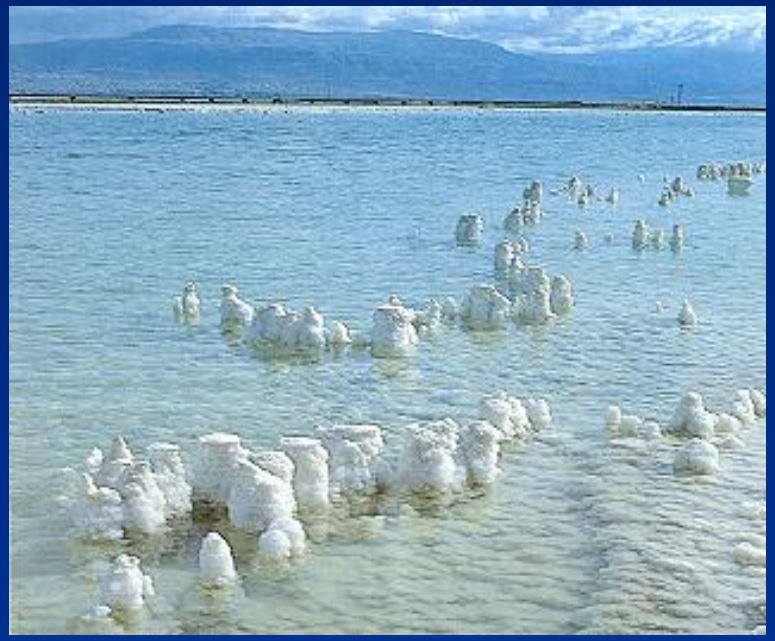

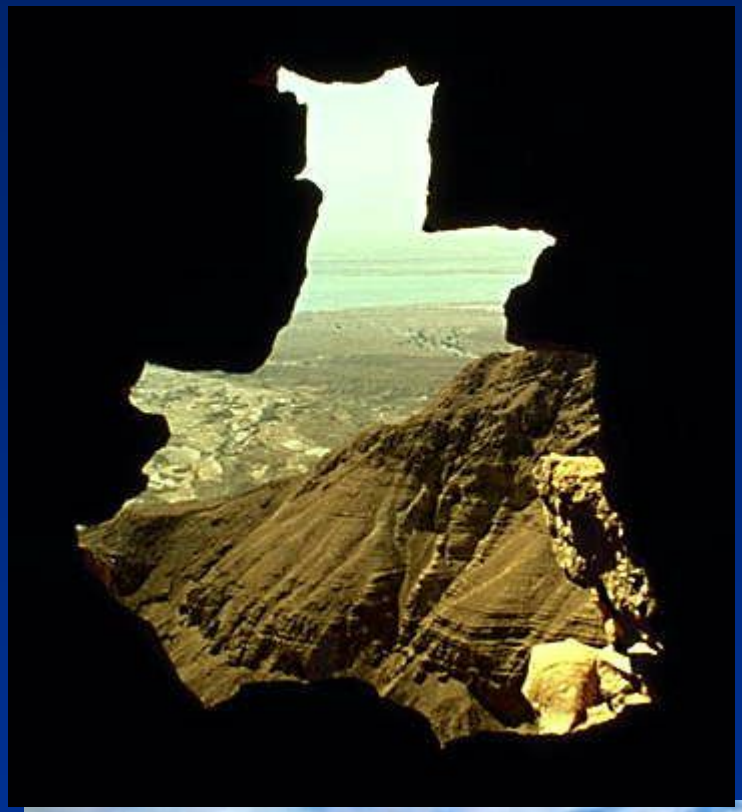

Найвища точка материка?

Джомолунгма 8848 (8850)м

Мертвим морем називають, фактично, велике озеро, яке має 76 кілометрів в довжину, до 18 кілометрів в ширину і максимальну глибину 400-410 метрів.

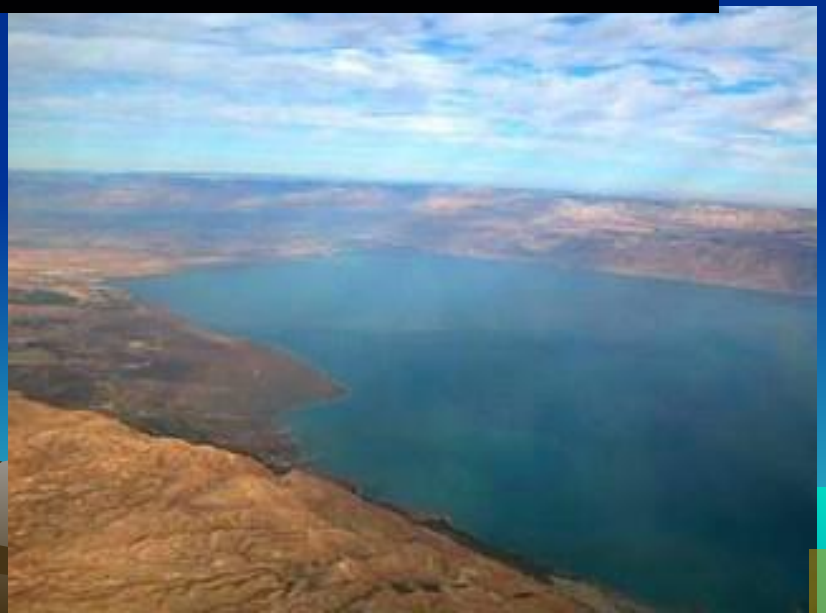

карта

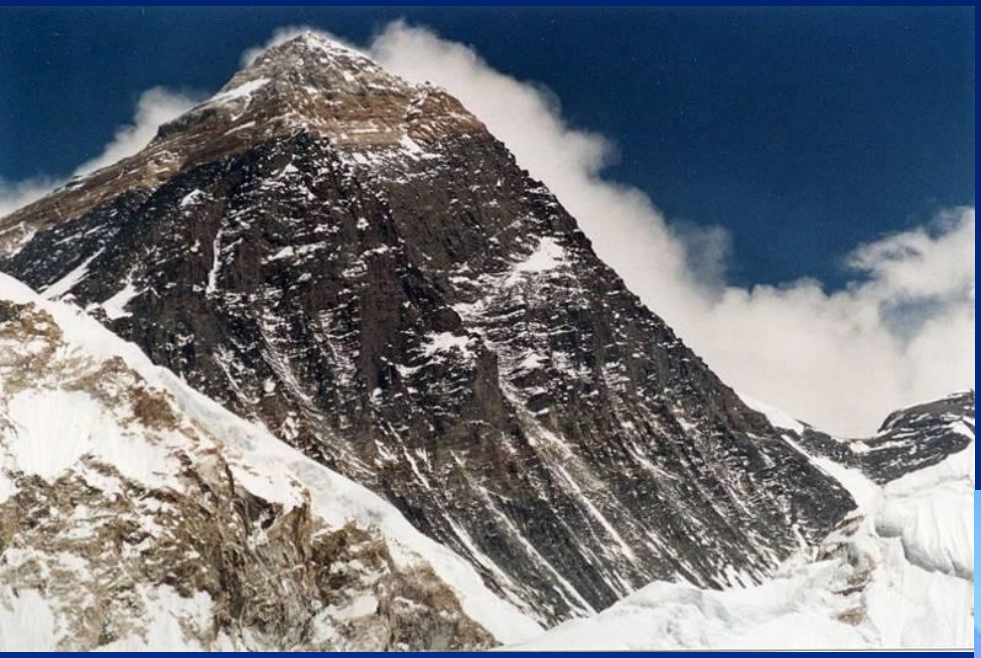

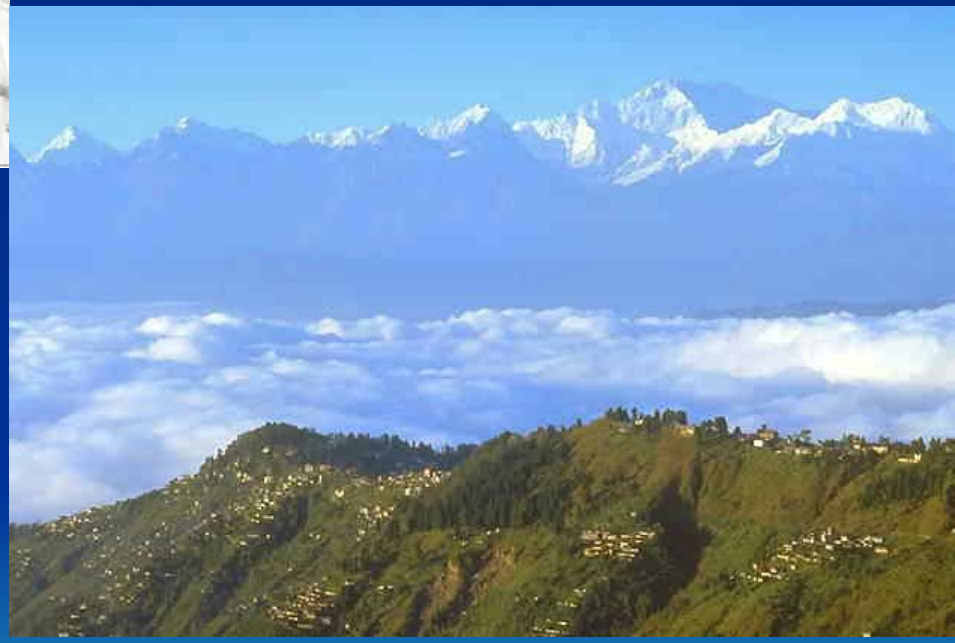

***Джомолунгма* — в перекладі з тибетської означає «Божественна»**

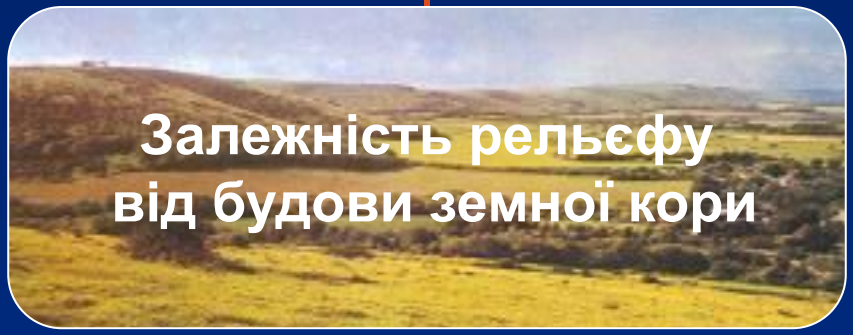
Залежність рельєфу
від будови земної кори

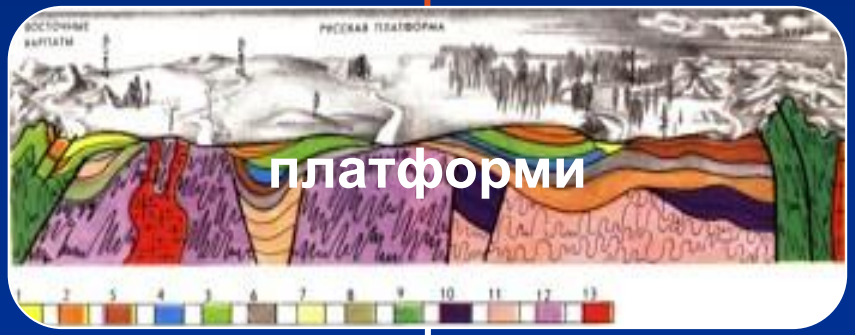
платформи

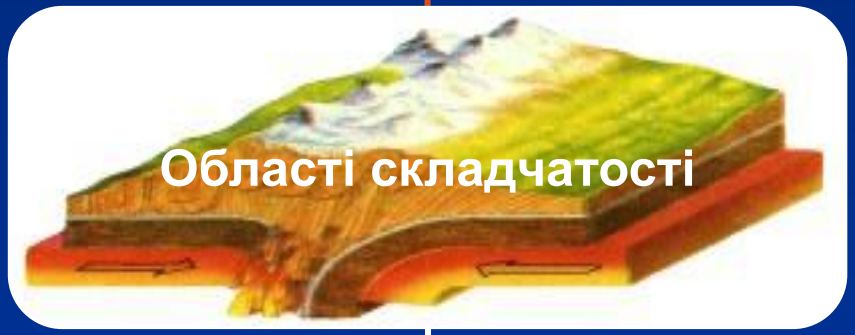
Області складчатості

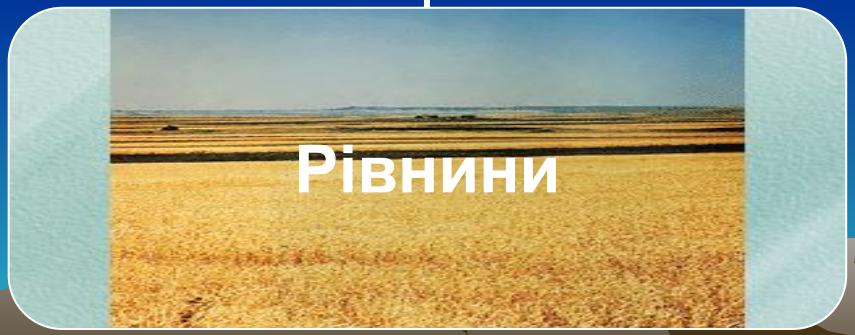
Рівнини

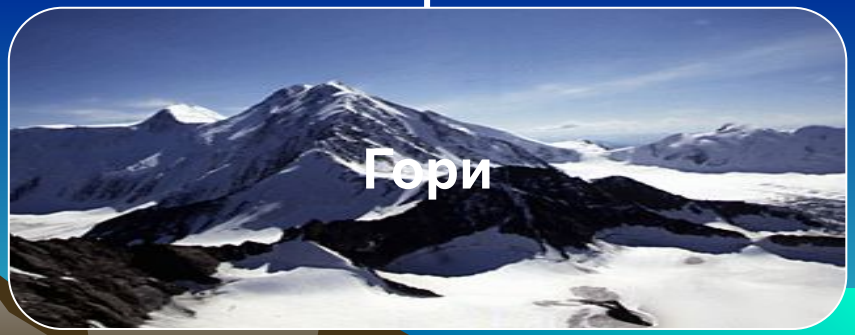
Гори

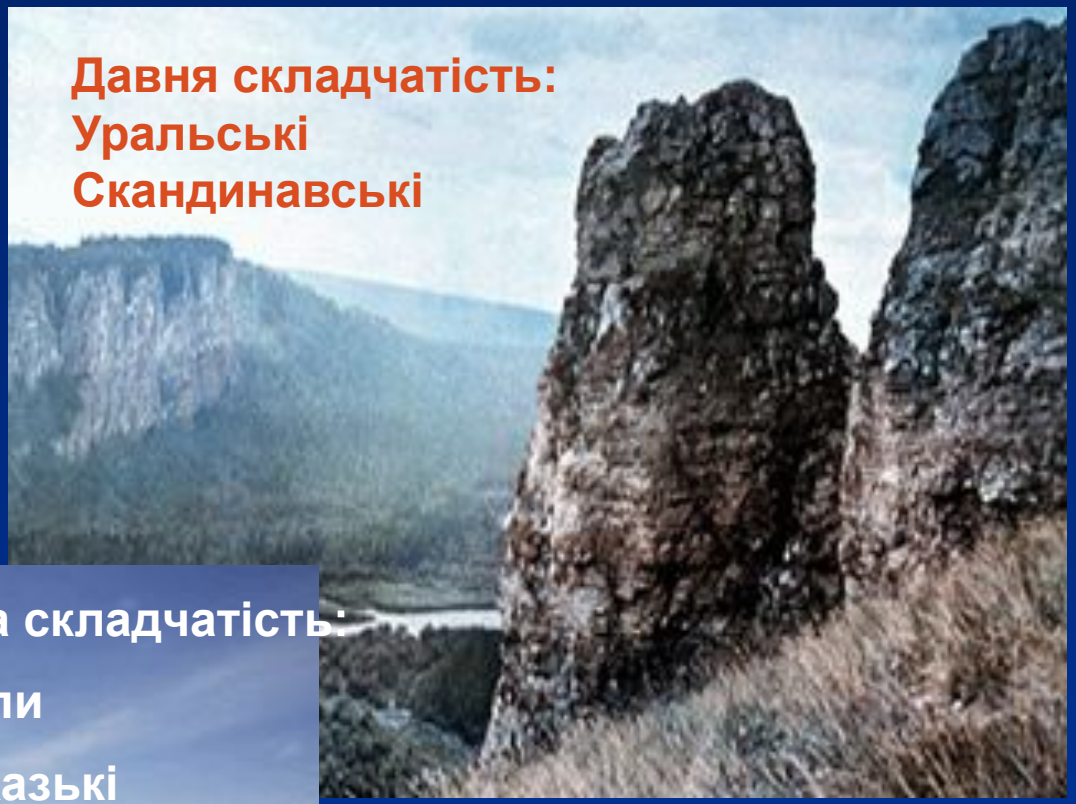

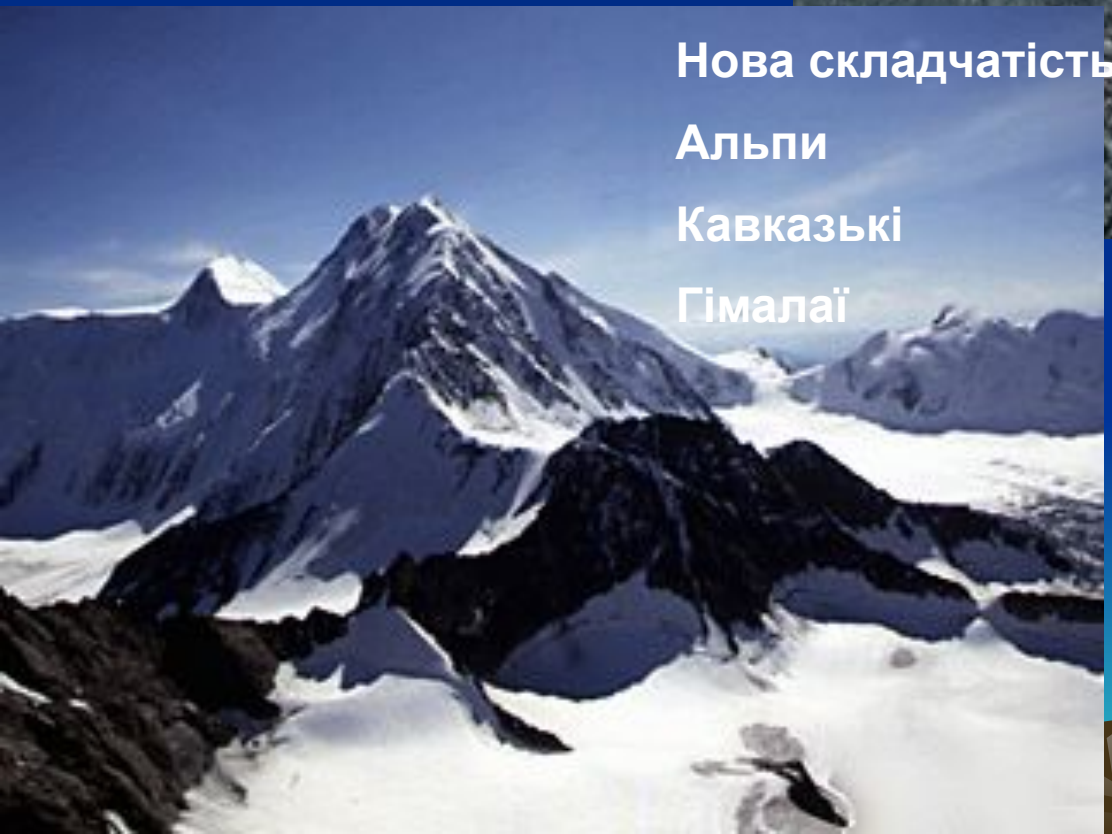

Назвіть відмінності гір

Які це можуть бути гори Євразії?

Сейсмічні пояси Євразії

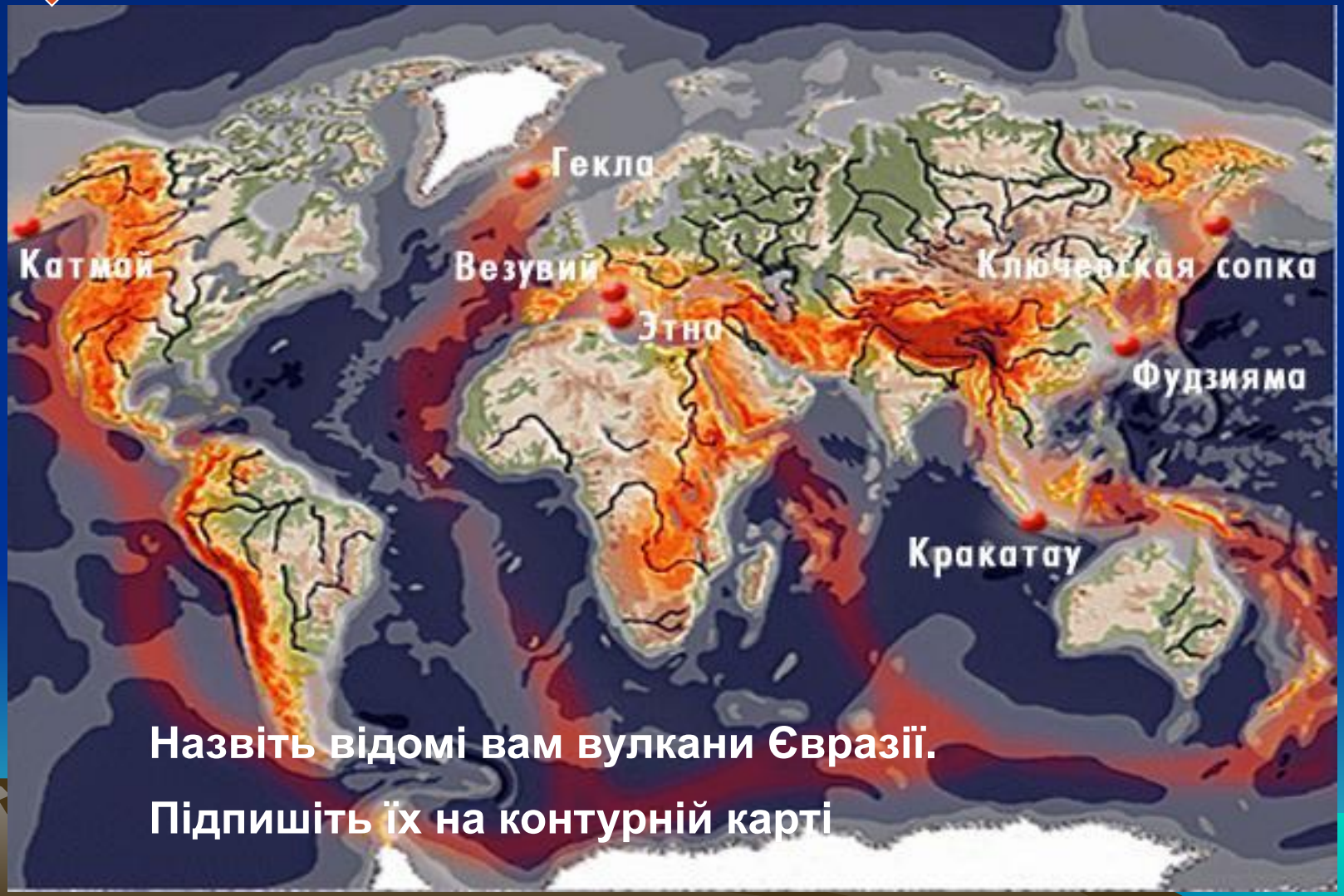

1 Середземноморський

2 Тихоокеанський

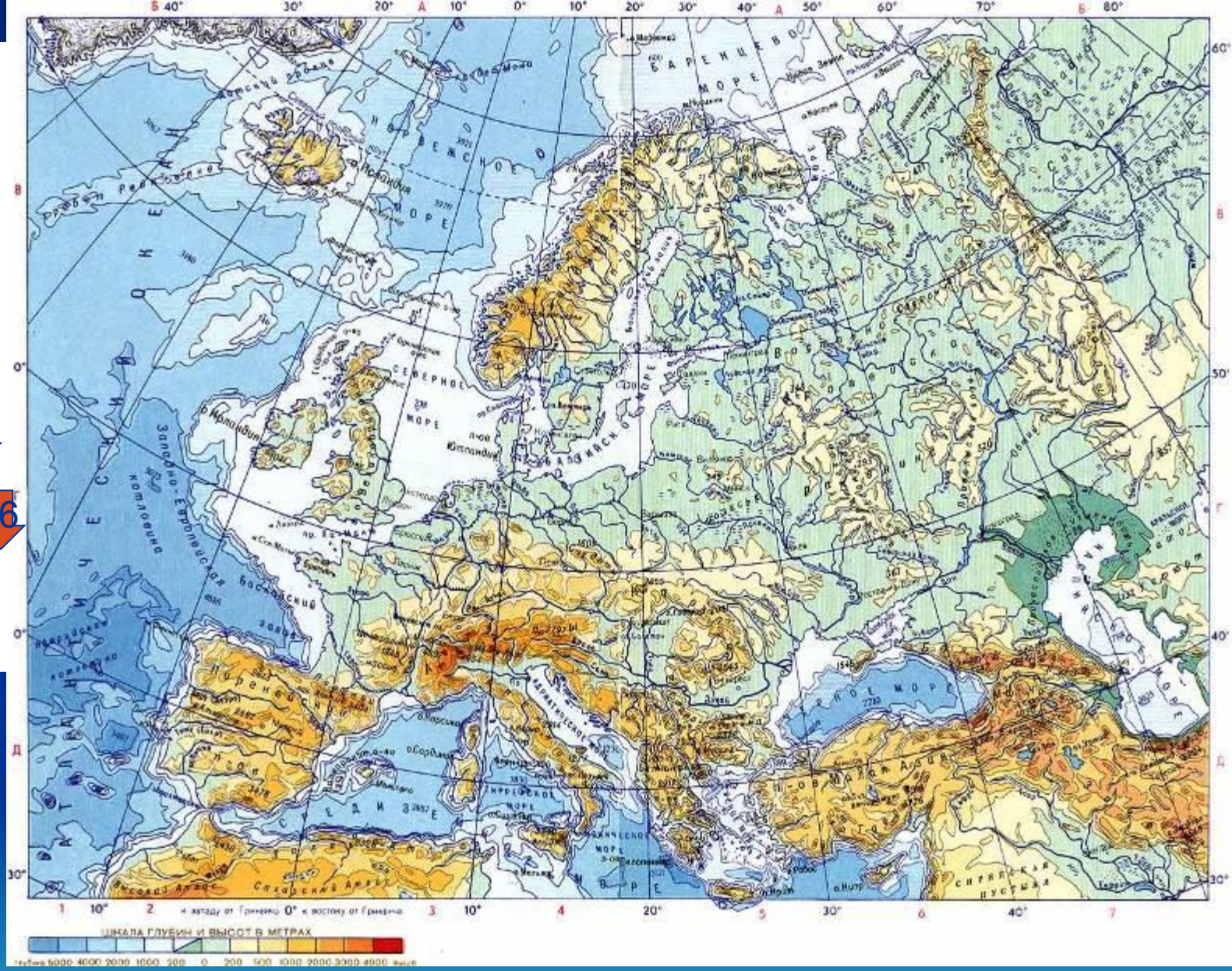

Назвіть відомі вам вулкани Євразії.

Підпишіть їх на контурній карті

1. Альпи 1
2. Апенини 2
3. Піренеї 3
4. Кавказ 4
5. Уральські 5
6. Скандинавські 6
7. Карпати 7

Назвіть і підпишіть на карті гори Європи

1. Гімалаї 1

2. Алтай 2

3. Саяни 3

4. Памір 4

5. Тибет 5

6. Іранське нагір’я 6

7. Тянь-Шань 7

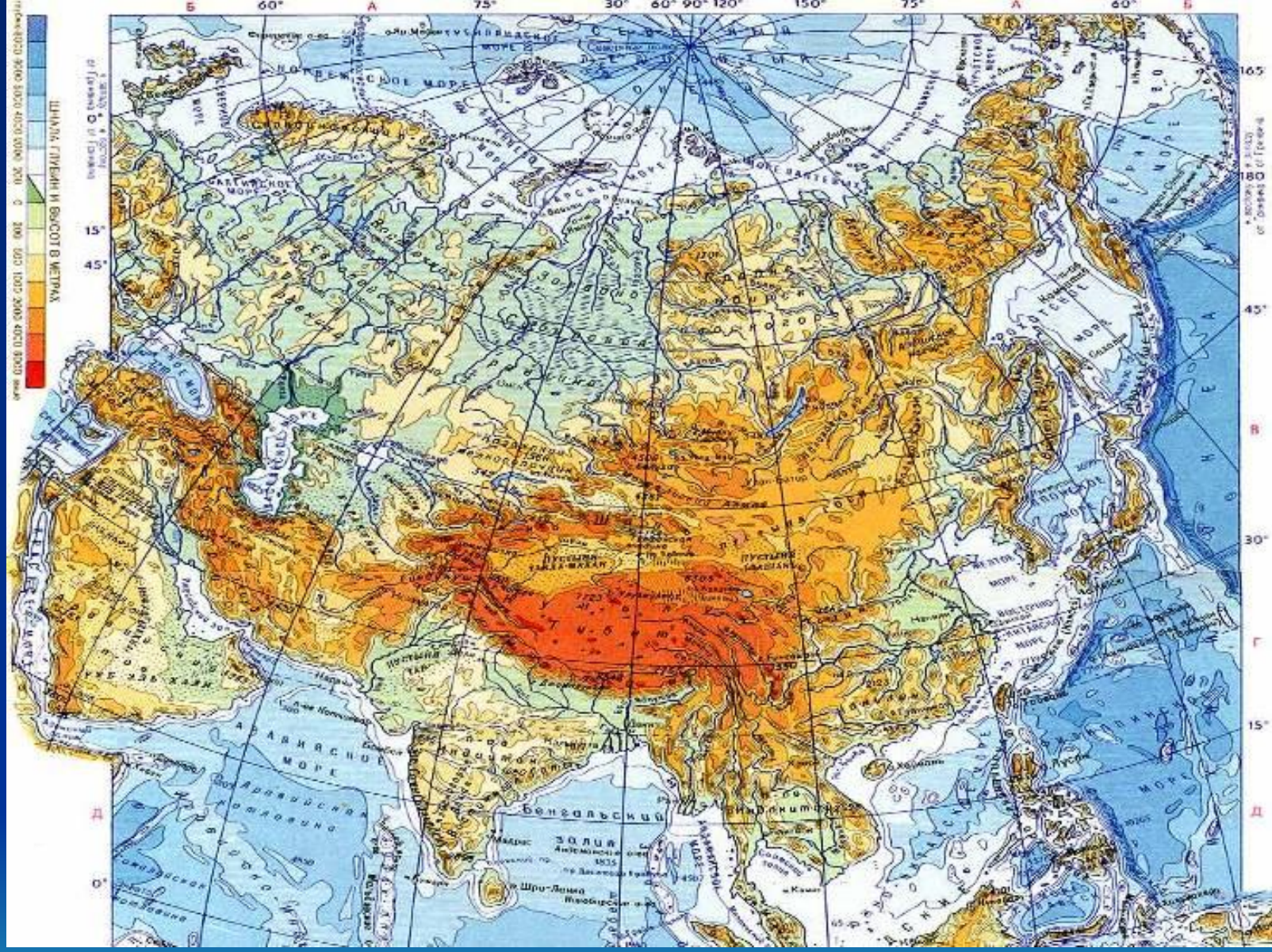

Назвіть і підпишіть на контурній карті гори і нагір’я Азії

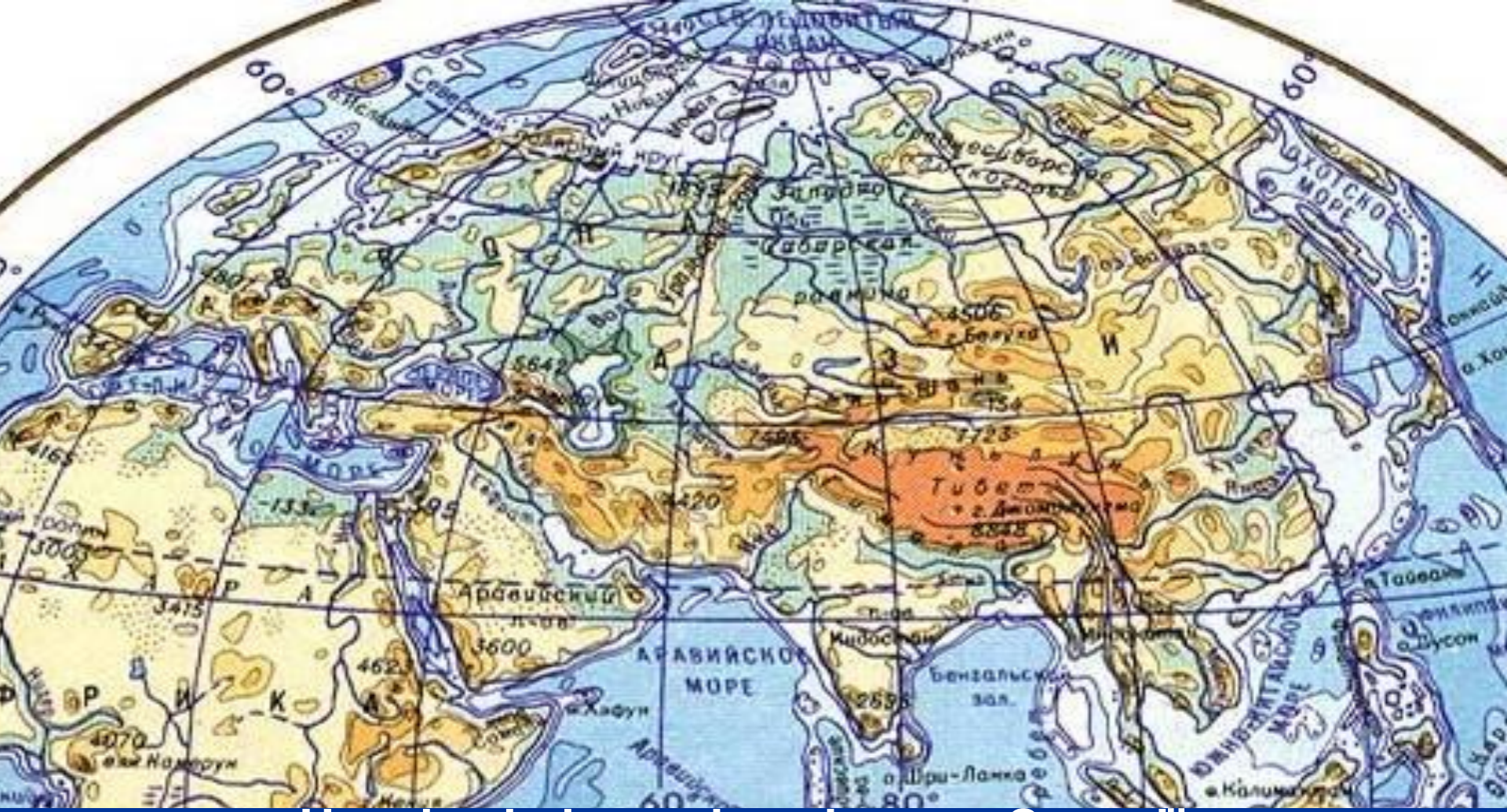

Назвіть і підпишіть рівнини Євразії

1. Західно - Сибірська 1
2. Аравійське 2
3. Середньосибірське 3
4. Індо - Ганська 4
5. Велика Китайська 5
6. Декан 6

Використані джерела:

1. http://ru.wikipedia.org/wiki
2. Міхелі С.В., Бойко В.М. Географія материків і океанів 7 клас. – К: “Зодіак – ЕКО”, 2006
3. Пестушко В.Ю., Сасихов В.О. Географія материків та океанів. – Київ: Абрис, 2000