18 апреля 2012 г.
Назовите линии чертежа

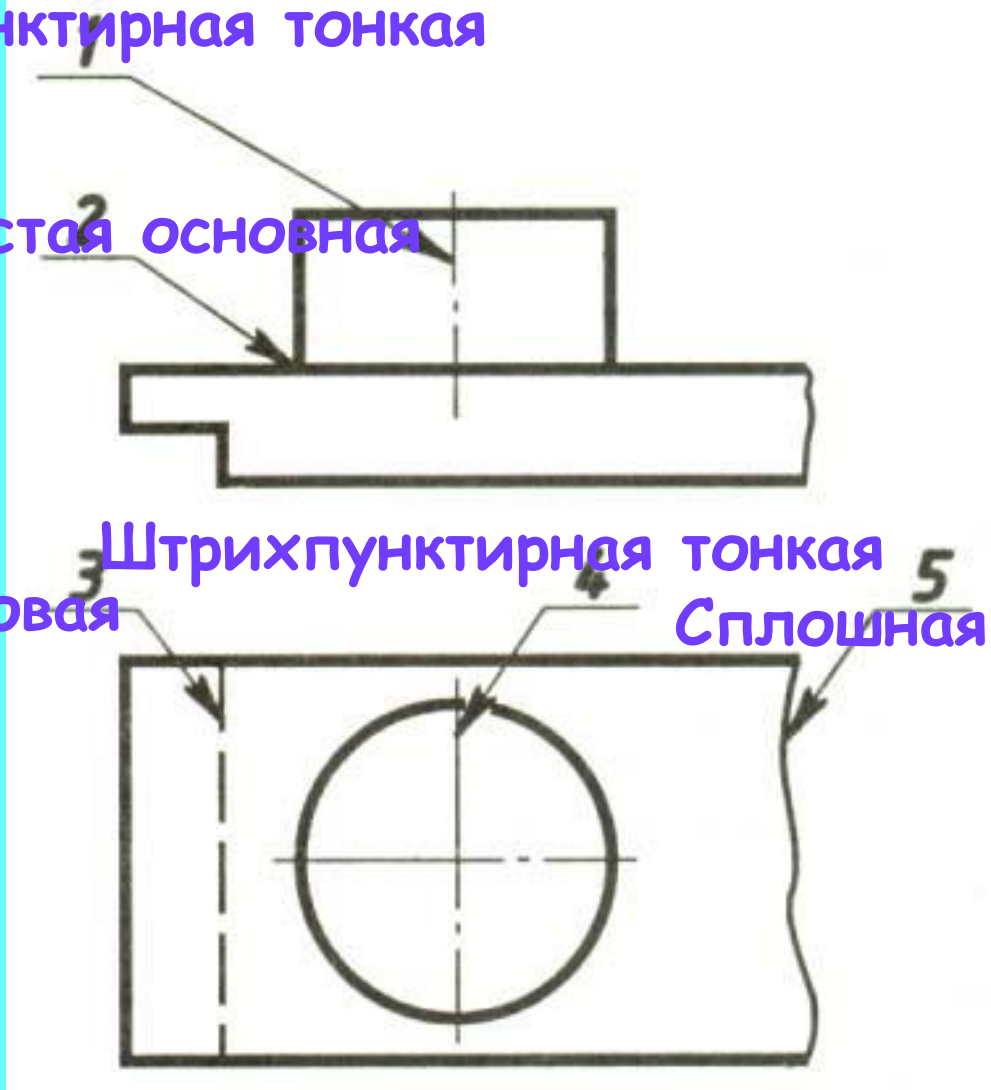

Штрихпунктирная тонкая

Сплошная толстая основная

Штрихпунктирная тонкая

Штриховая

Сплошная волнистая

Тема урока

Технический рисунок

Способ построения аксонометрических проекций плоскогранных предметов

Фронтальная диметрическая проекция	Порядок построения	Изометрическая проекция
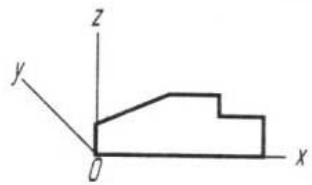	Проводят оси. Строят переднюю грань детали, откладывая действительные размеры: высоту — вдоль оси *z*, ширину — вдоль оси *x*.	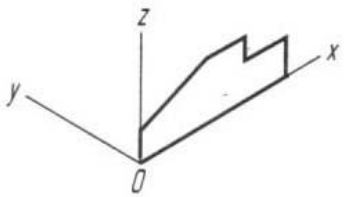
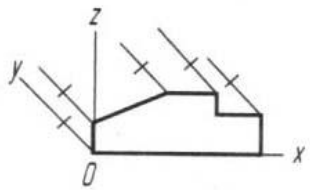	Из вершин полученной фигуры проводят ребра параллельно оси y. Вдоль них откладывают толщину детали: для фронтальной диметрической проекции — сокращенную в два раза; для изометрической — действительную	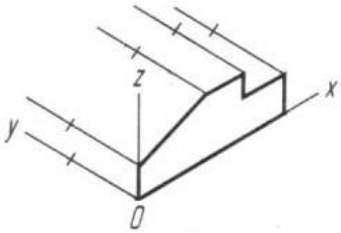
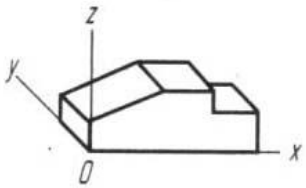	Через полученные точки проводят отрезки прямых, параллельные ребрам передней грани	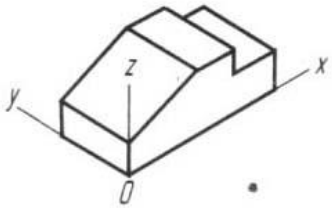
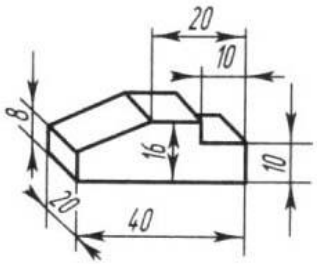	Удаляют лишние линии. Обводят видимый контур. Наносят размеры	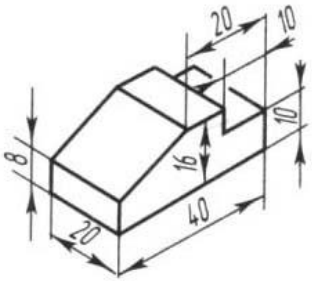

Технический рисунок

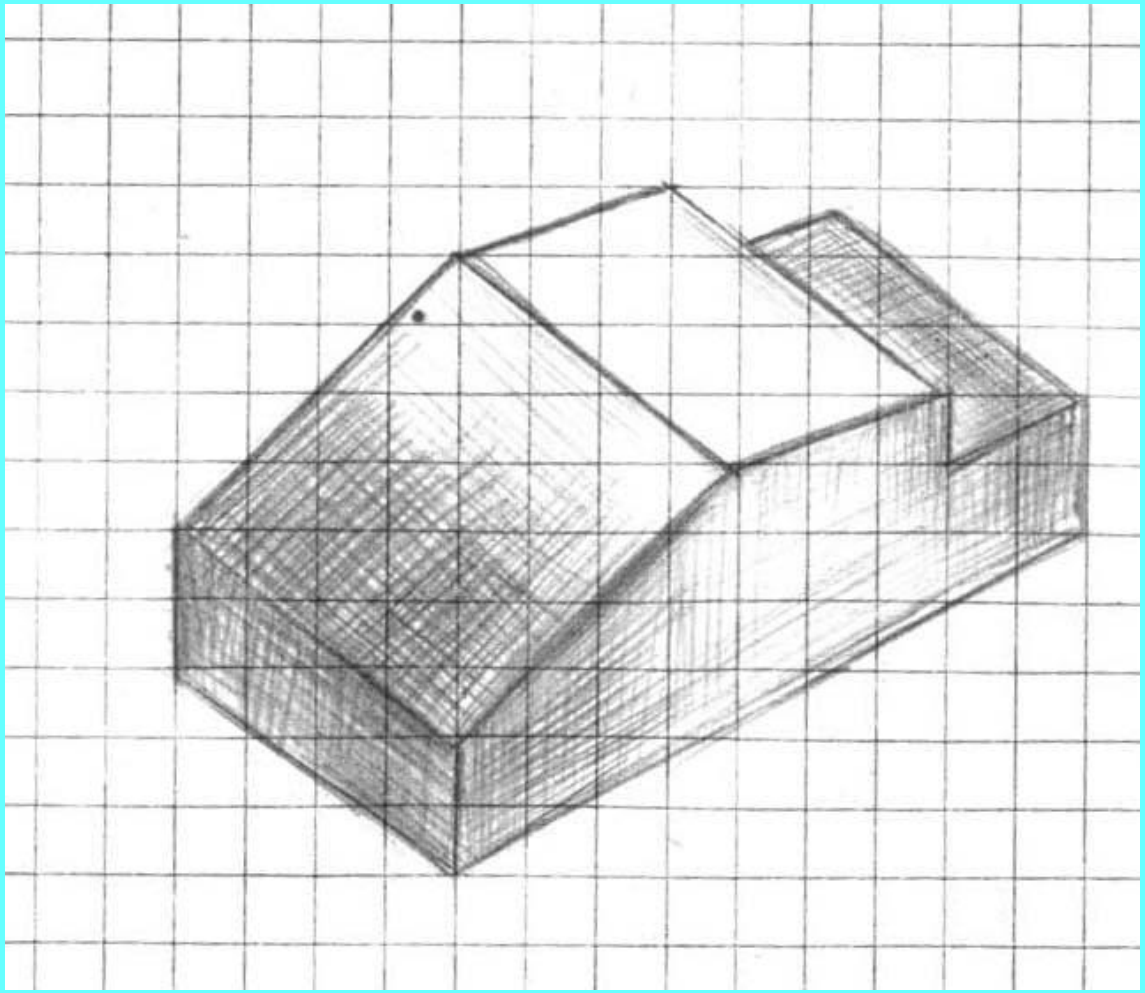

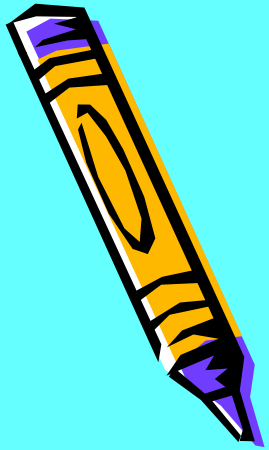

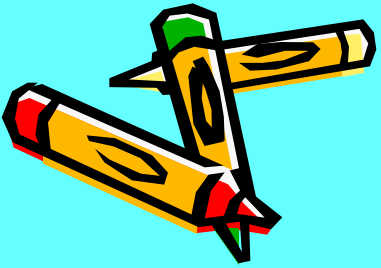

Технический рисунок – это изображение, выполненное от руки по правилам аксонометрических проекций с соблюдением пропорций на глаз.

Алгоритм построения технического рисунка

1.

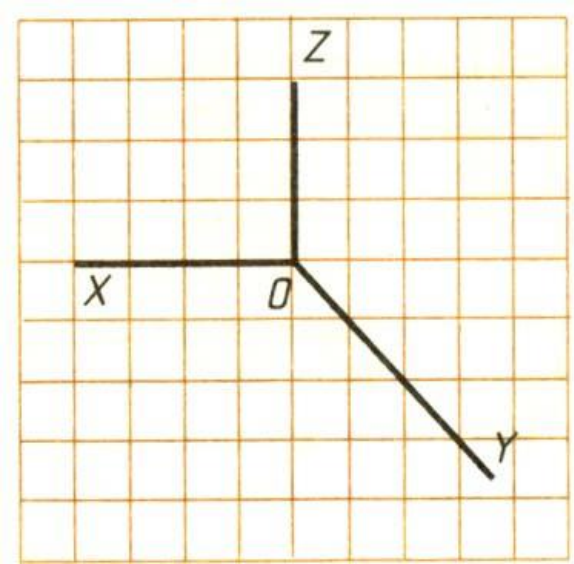

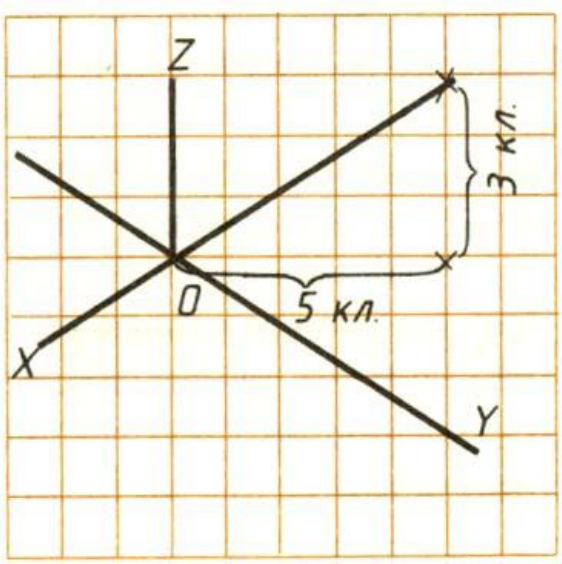

Выполнение технического рисунка начинается с проведения аксонометрических осей. Чтобы на бумаге в клетку построить угол 120^0, проводят 5 клеток от точки О вправо и влево и 3 – вниз (или вверх)

Алгоритм построения технического рисунка

2.

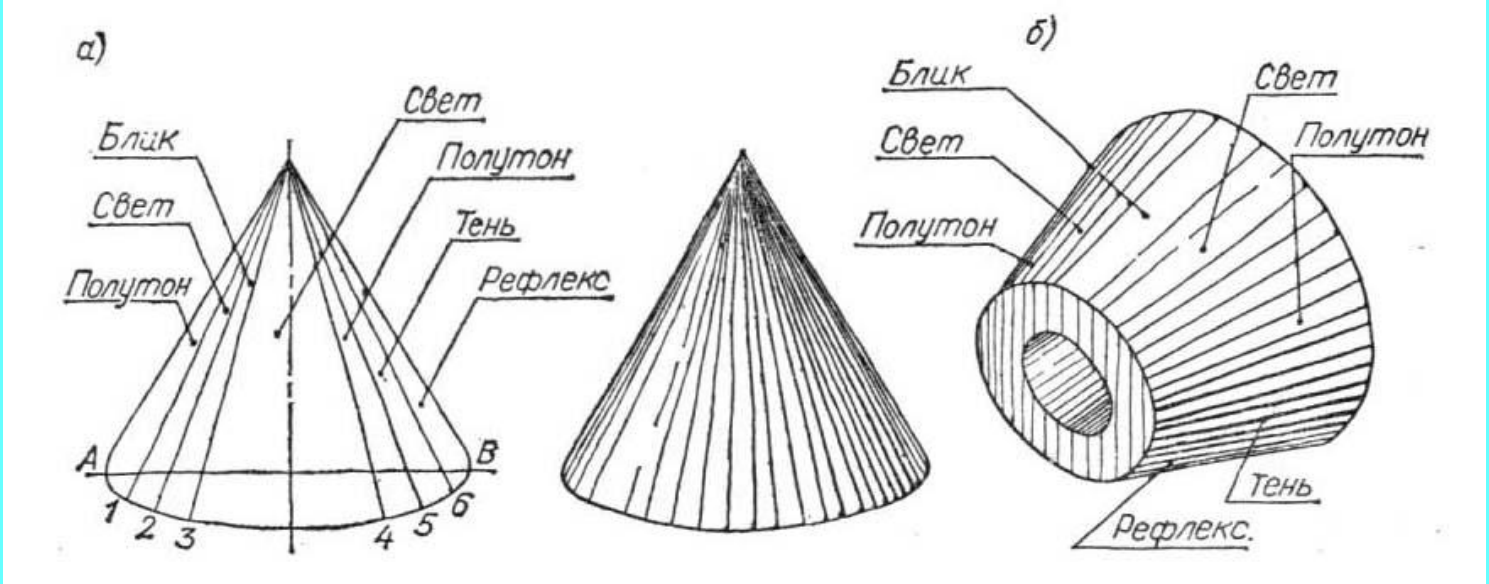

Тонкими линиями намечают изображение детали. Убедившись в правильности рисунка, необходимо обвести его с более сильным нажимом карандаша, чтобы придать рисунку большую выразительность.

Повысить наглядность рисунка можно с помощью штриховки (шраффировки)

Шраффировка – это штриховка сеткой, или двойная штриховка. На многогранниках и поверхностях вращения шраффировку наносят по форме предмета аналогично штриховке.

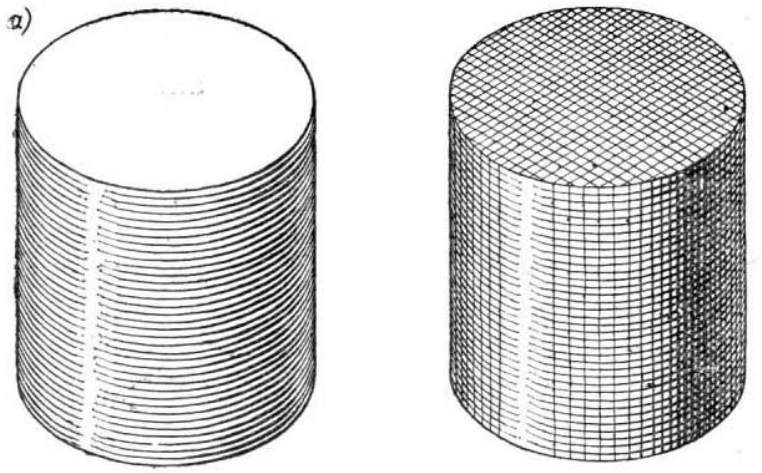
а)

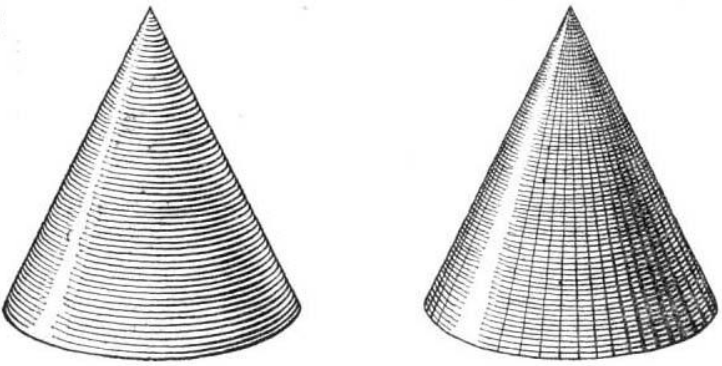
б)

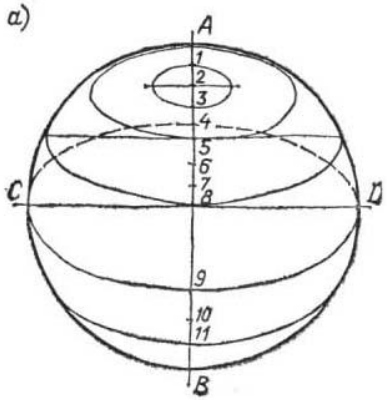
а)
A
1
2
3
4
5
6
7
8
C
D
9
10
11
B

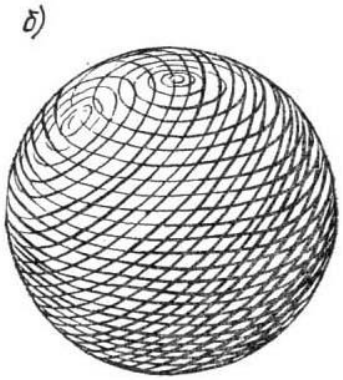
б)

По чертежу детали выполнить технический рисунок

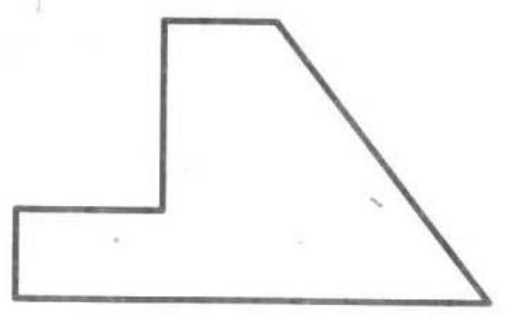

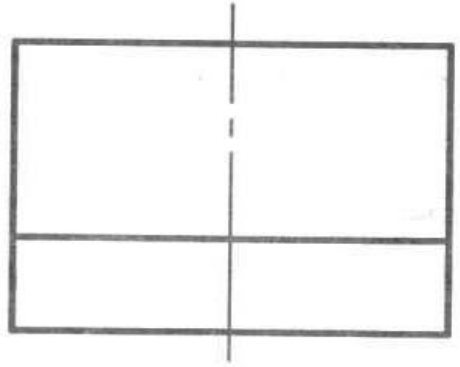

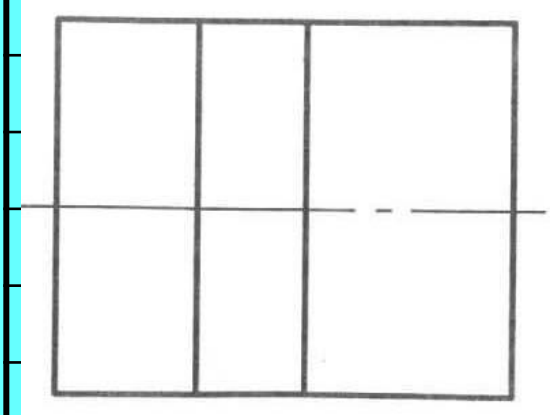

Домашнее задание

1. Выучить § 9. Повторить § 1-8.
2. Приготовить и принести образец формата А4 и чертежные принадлежности.
3. По чертежу детали выполнить технический рисунок.

По чертежу детали выполнить технический рисунок

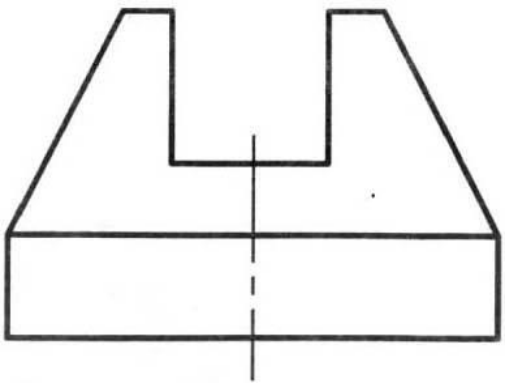

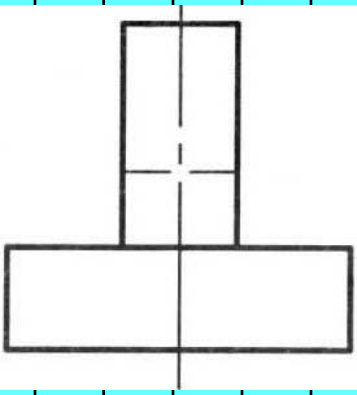

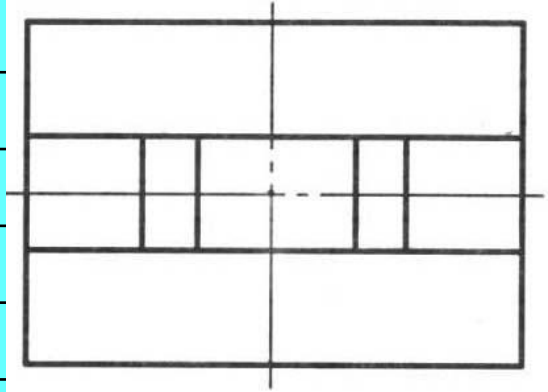

Записать четверостишие, раскрывающее то, что проходили на уроке

1. Существительное;
2. Два прилагательных;
3. Три глагола;
4. Мое отношение к изученному.