16.12.14.

Классная работа

А знаете ли вы…

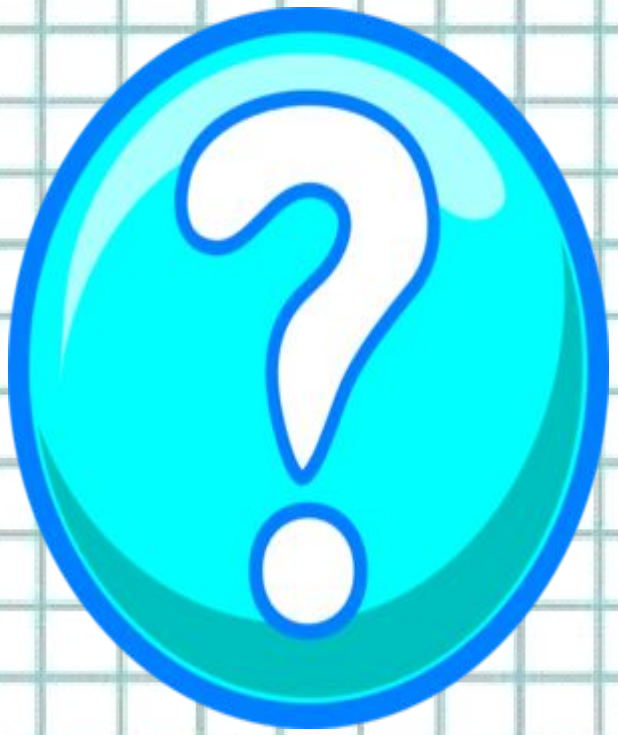

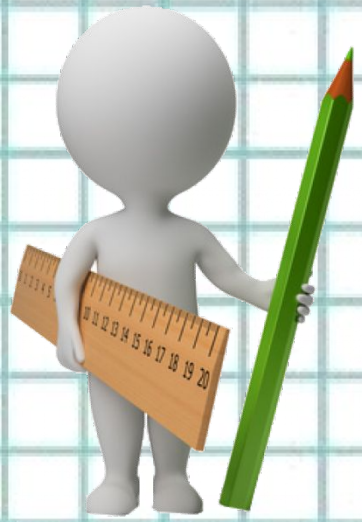

Обобщающий урок по теме

«Площадь»

А какая у нас цель?

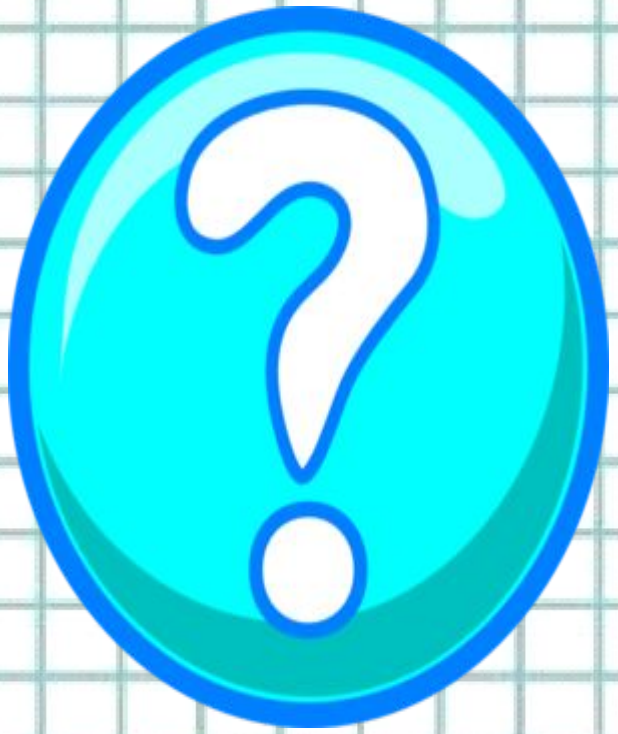

Чтобы подготовиться к контрольной работе нужно:

- ✔ Знать основные понятия геометрии
- ✔ Знать формулы п
- ✔ Уметь решать з

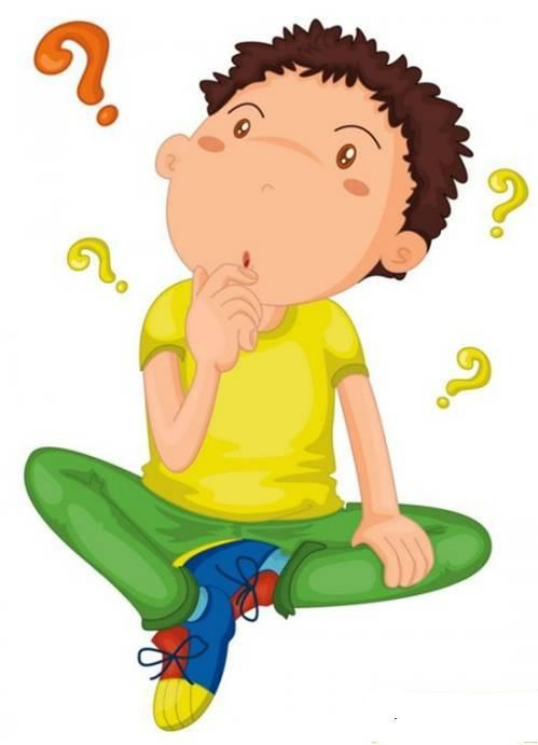

Профессор и студенты

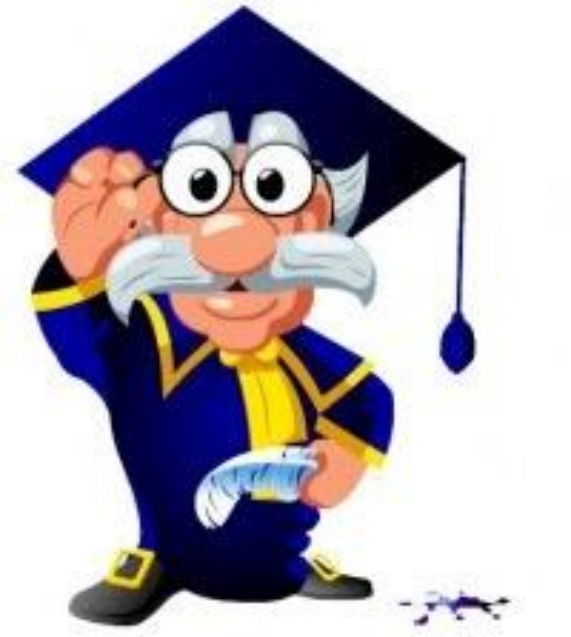

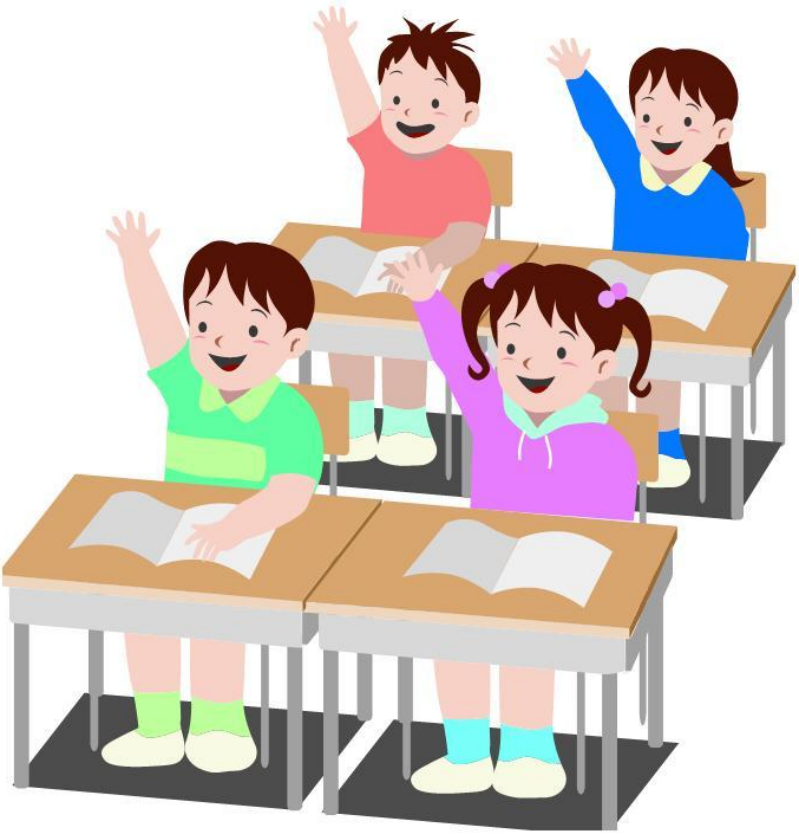

Давайте поиграем!

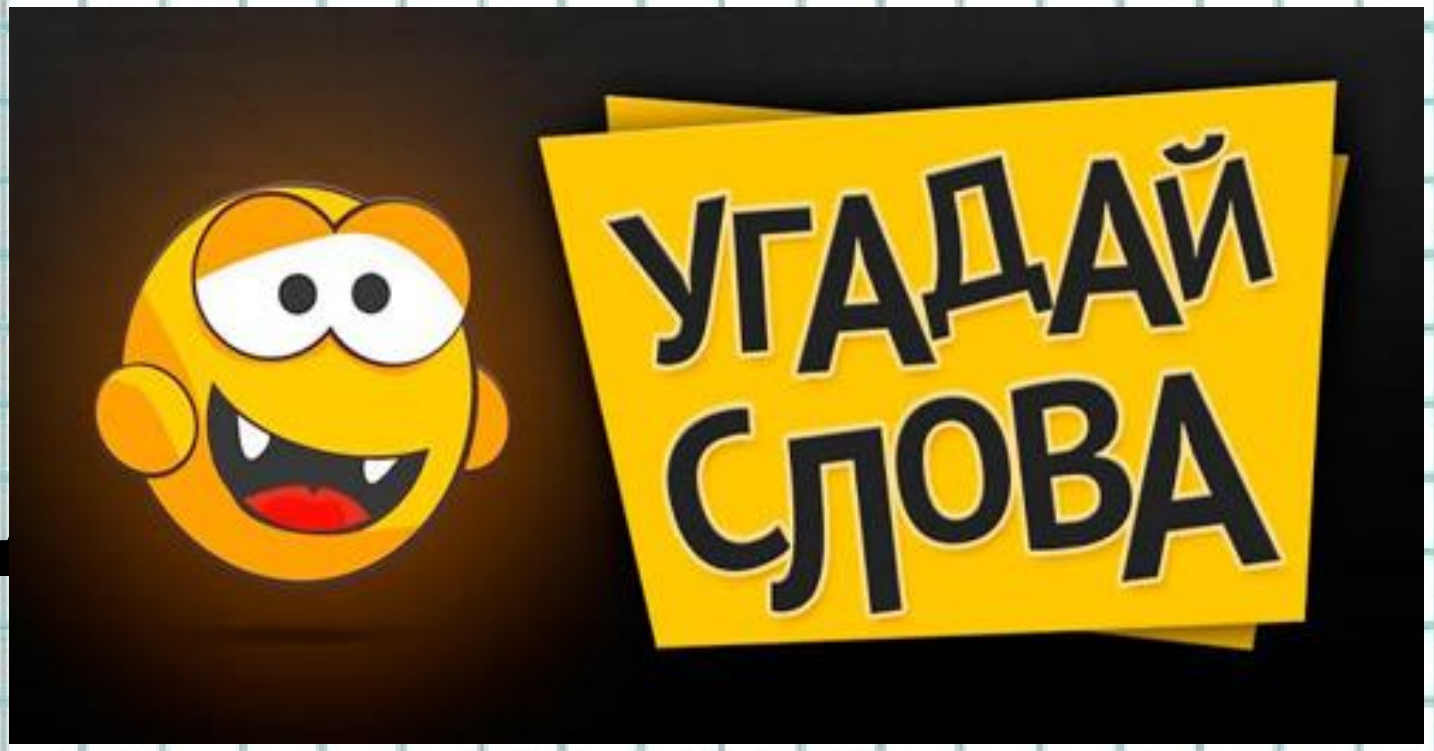

Повторим теорию

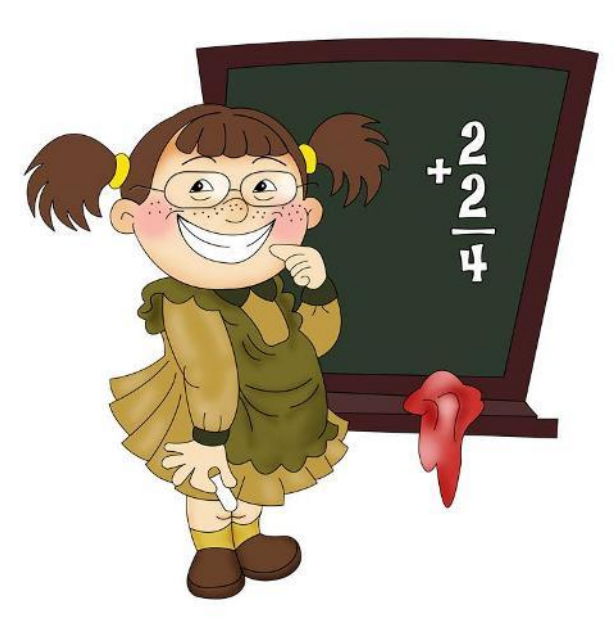

- Прямоугольный [illegible] ник
- Пифагор
- Гипотенуза
- Медиана треуго[illegible]
- Равнобедренная трапеция

Меняемся…

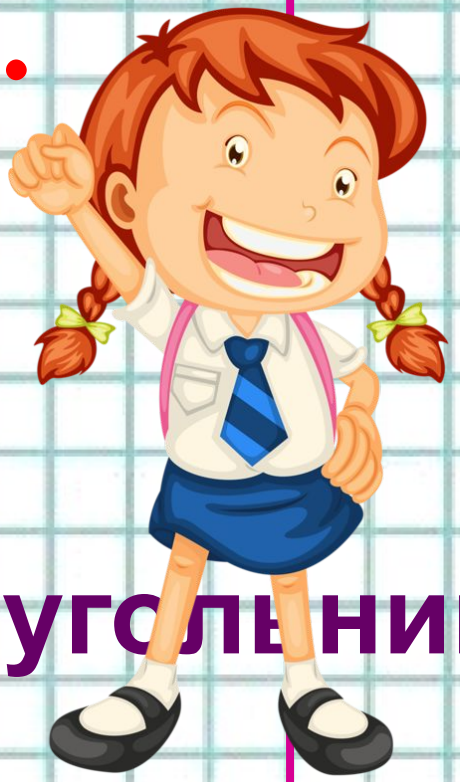

- Теорема Пифагора
- Катет
- Равнобедренный треугольник
- Прямоугольник
- Ромб

Слово профессорам!

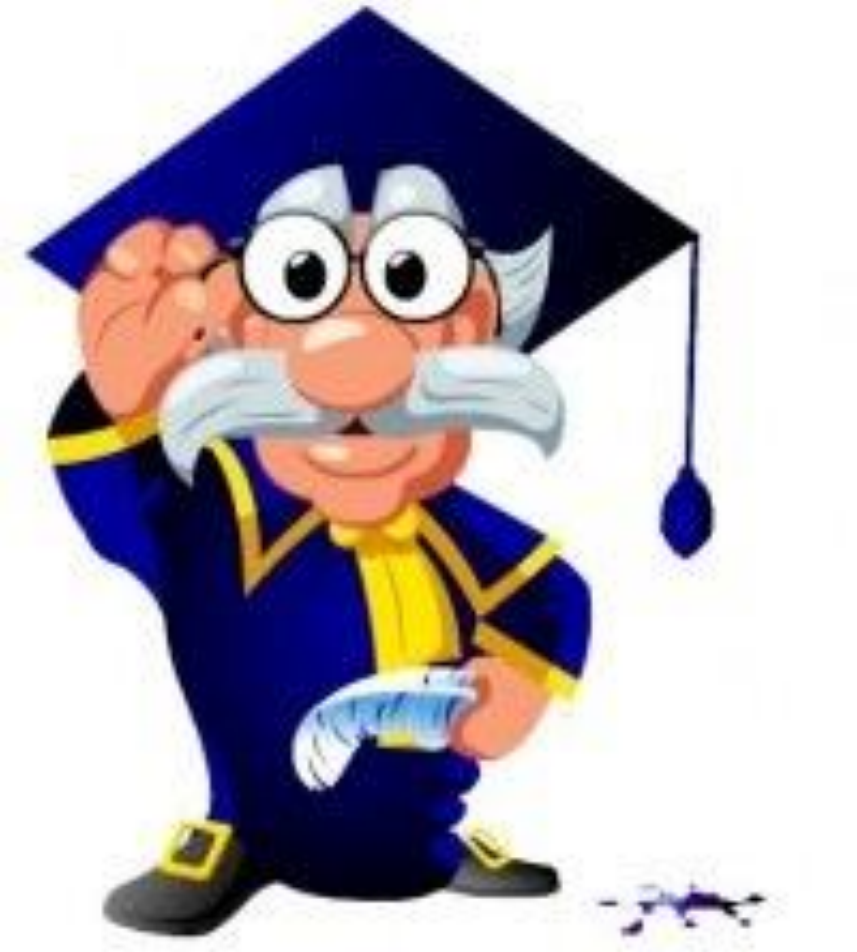

Ключ к успеху!

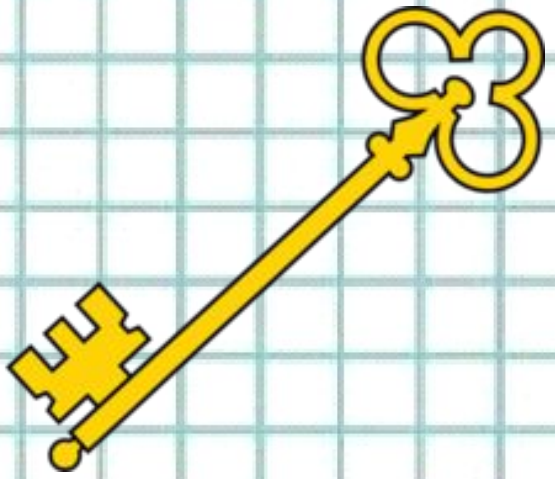

Графический диктант

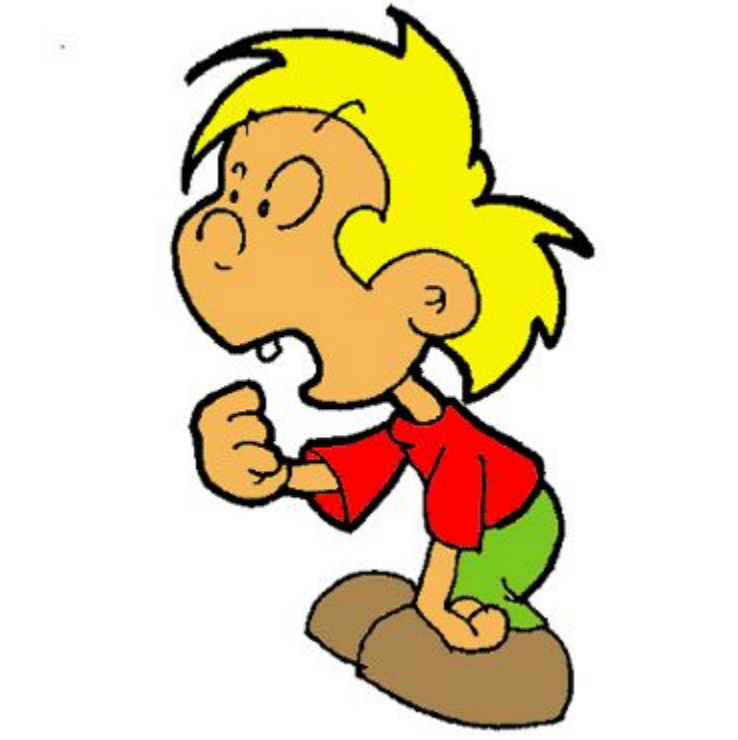

ИНСТРУКЦИЯ

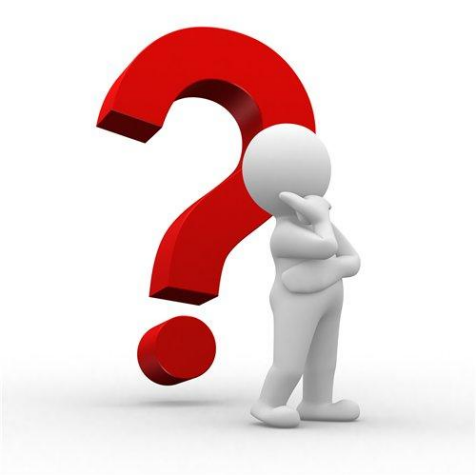

Ответу **«ДА»** соответствует значок **–** ,

Ответу **«НЕТ»** соответствует значок **Л.**

Задание №1

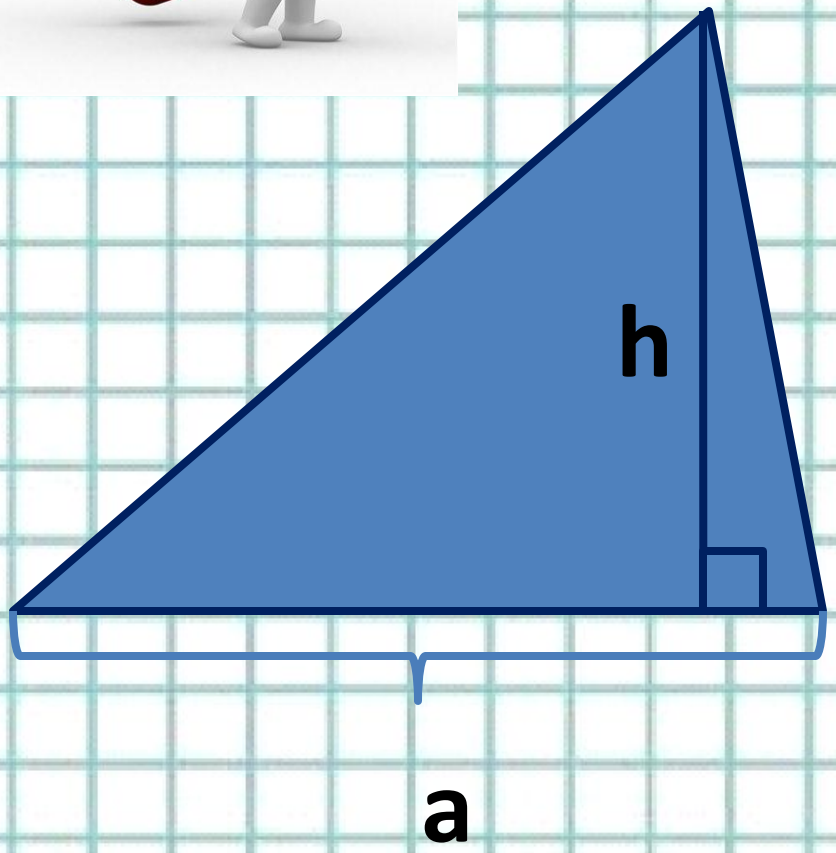

Площадь треугольника равна произведению его основания на высоту

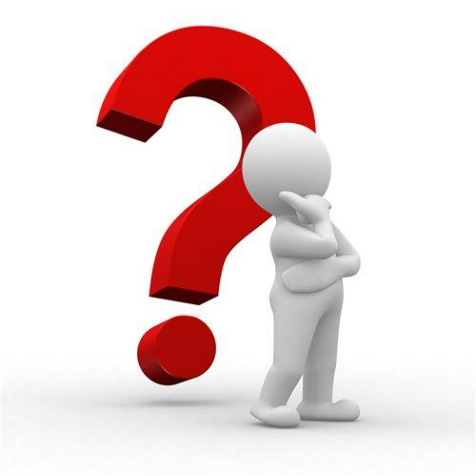

Задание №2

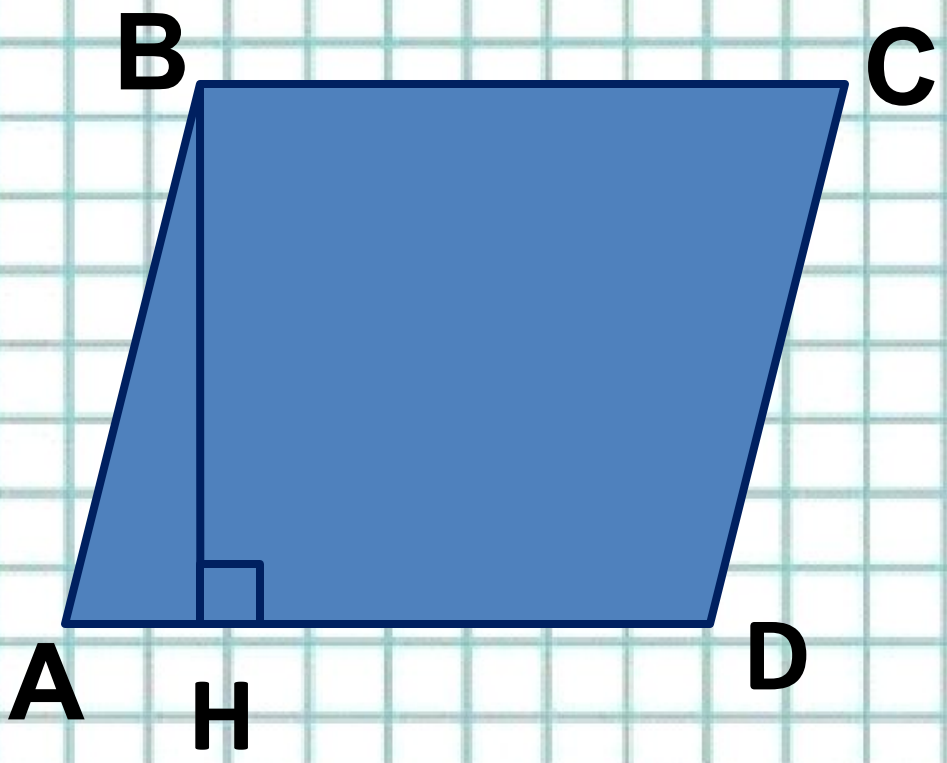

$S_{ABCD} = AD \cdot BH$

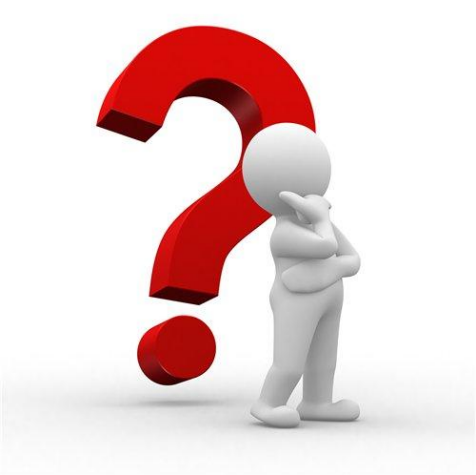

Задание №3

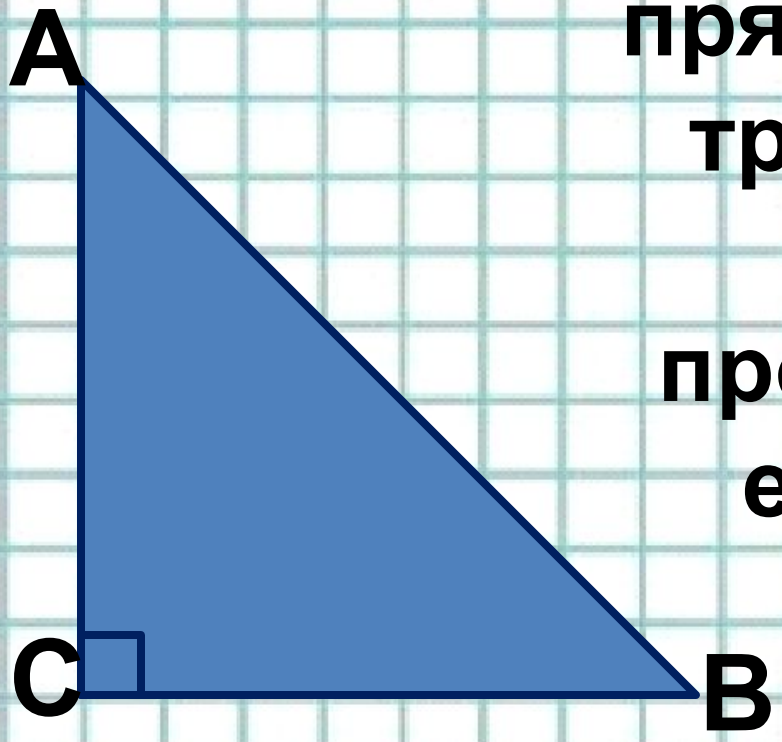

Площадь прямоугольного треугольника равна произведению его катетов

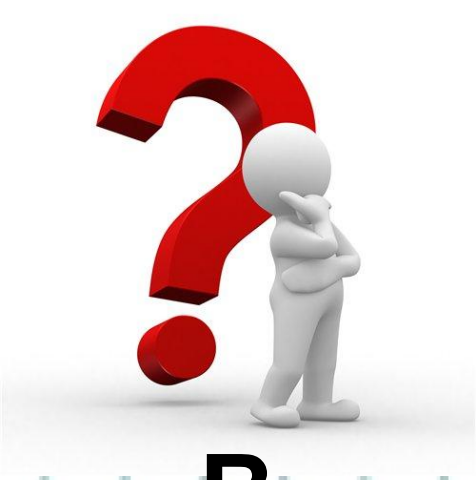

Задание №4

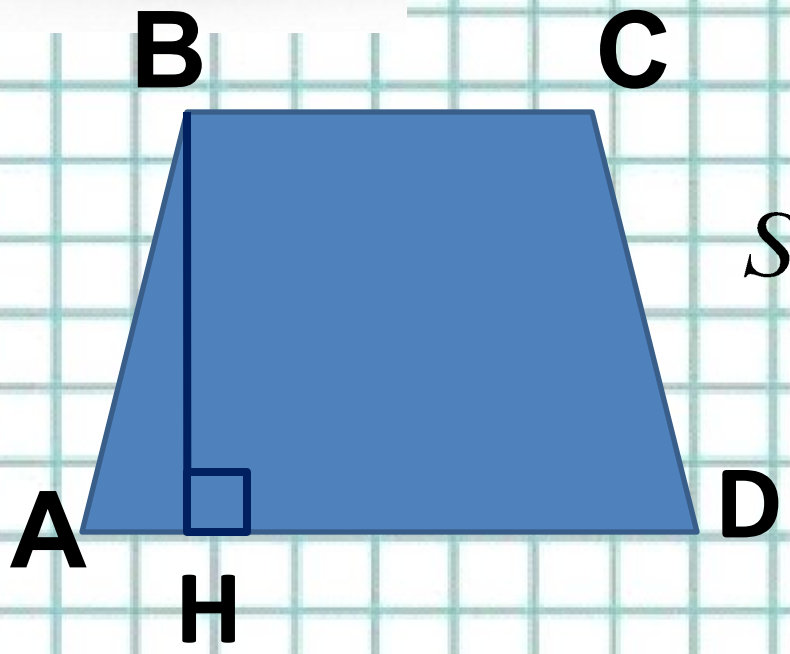

$$S_{ABCD} = \frac{AD + BC}{2} \cdot BH$$

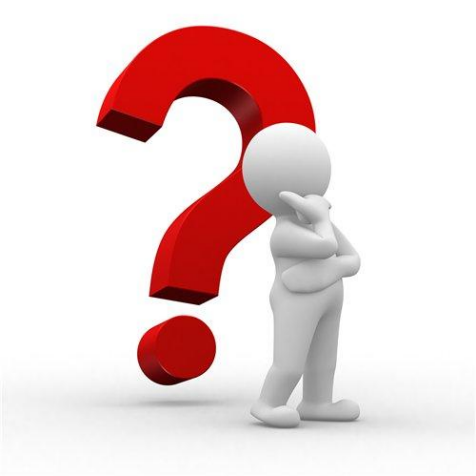

Задание №5

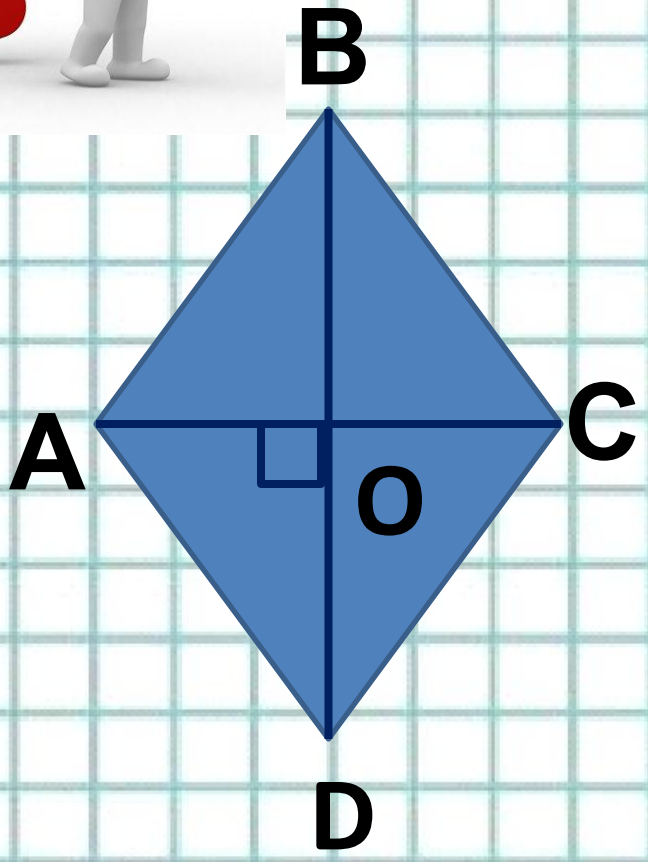

$$S_{ABCD} = \frac{1}{2} AC \cdot BD$$

ВНИМАНИЕ!

- **Поменяетесь с соседом тетрадями**
- **Проверьте правильность выполнения заданий**

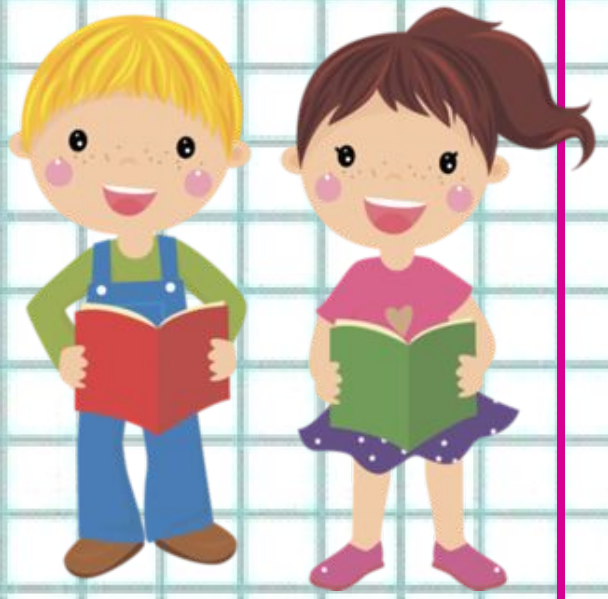

Проверка

- **ни одной ошибки** – оценка «5»,
- **одна ошибка** – оценка «4»,
- **две ошибки** – оценка «3»,
- **более двух ошибок** – оценка «2».

Физкультминутка

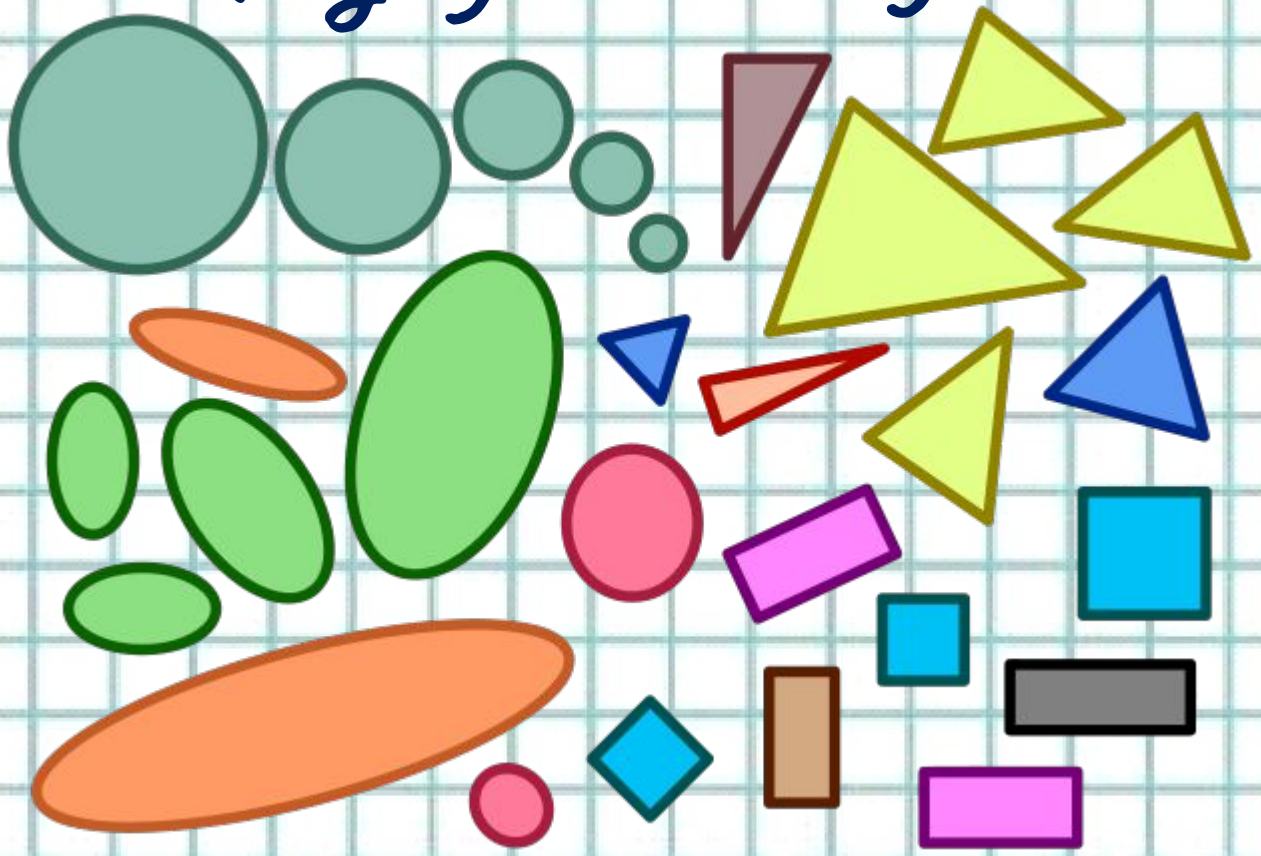

Решаем задачу

Решаем задачу

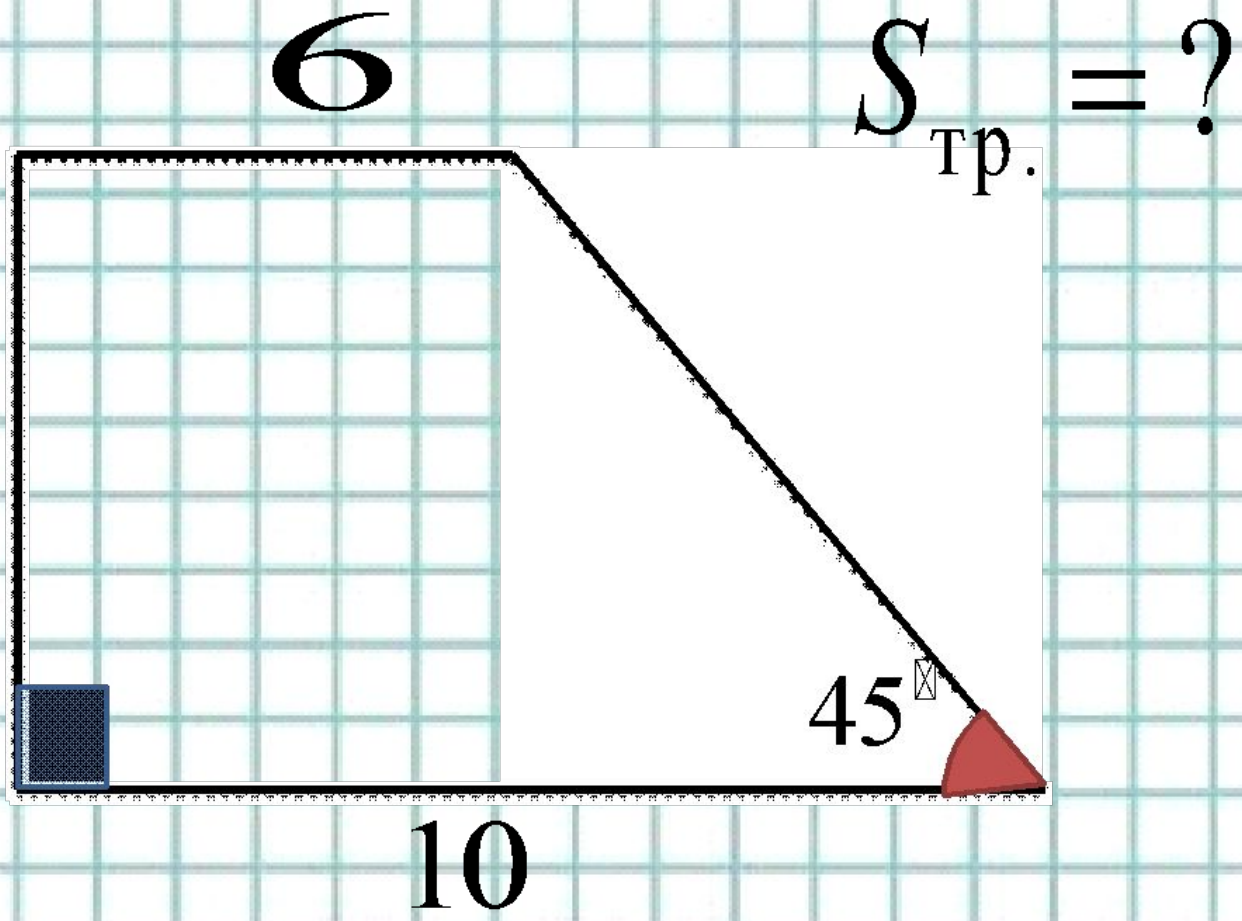

Решаем задачу

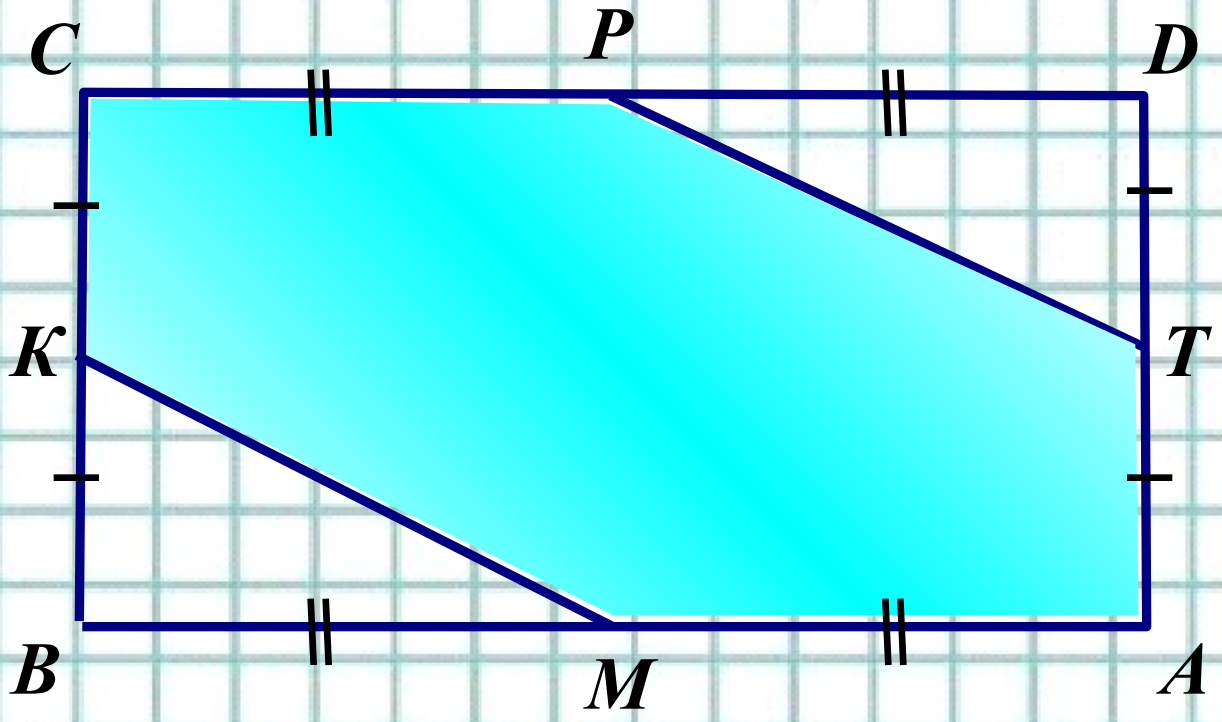

$ABCD$ – прямоугольник

$AB = 16см,\ \ AD = 10см$

$S_{МКСРТА} = ?$

Разноуровневая самостоятельная работа

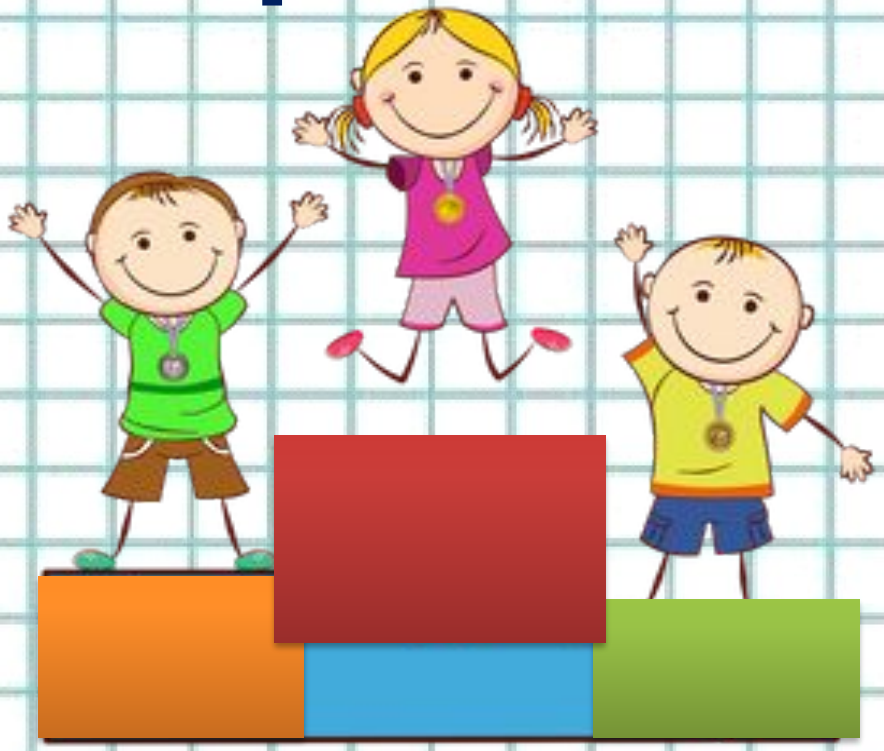

Сдать рабочие тетради!!!

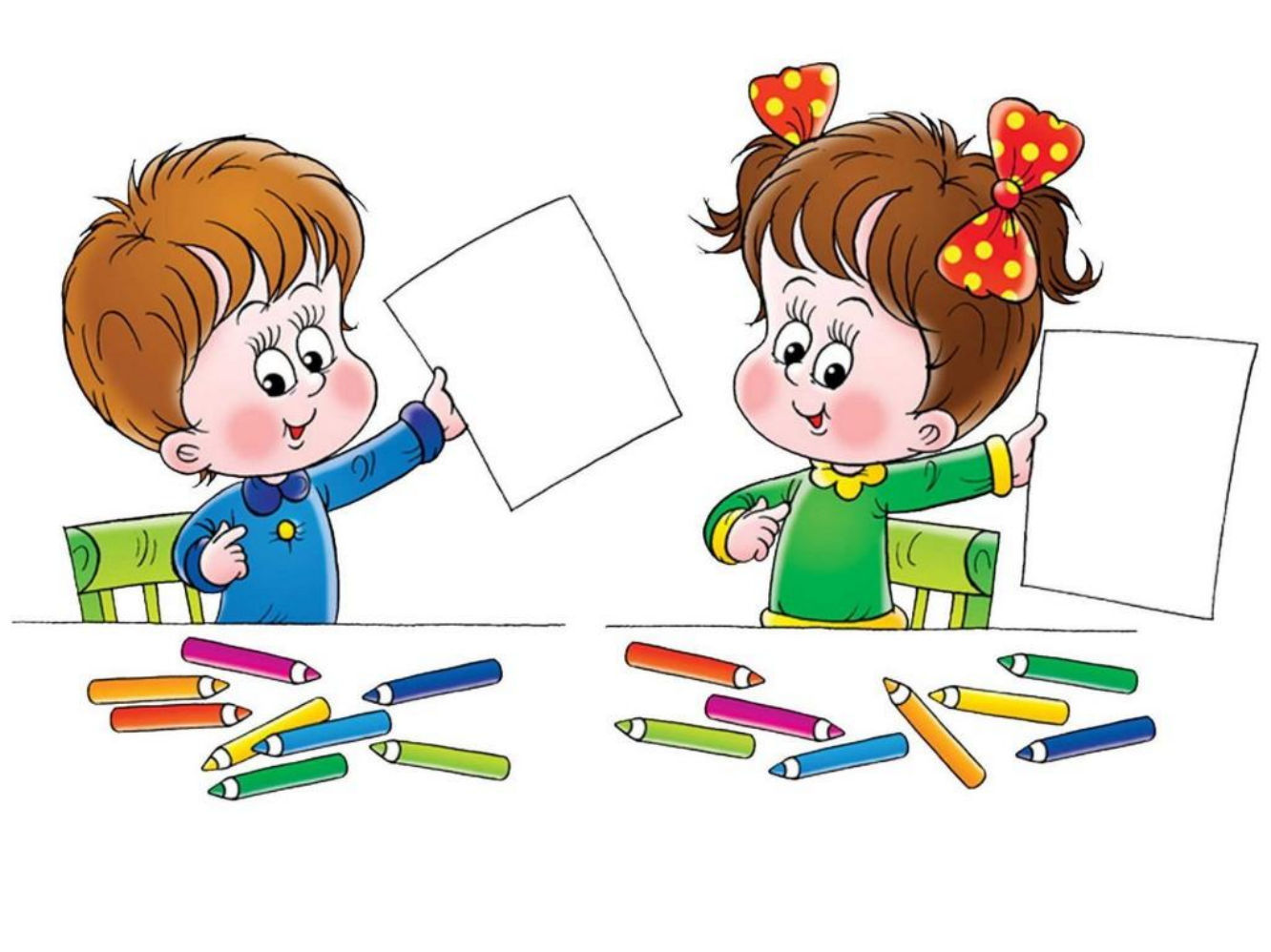

Домашнее задание

✔Повторить формулы площадей
✔Теорему Пифагора
✔Свойства четырехугольников

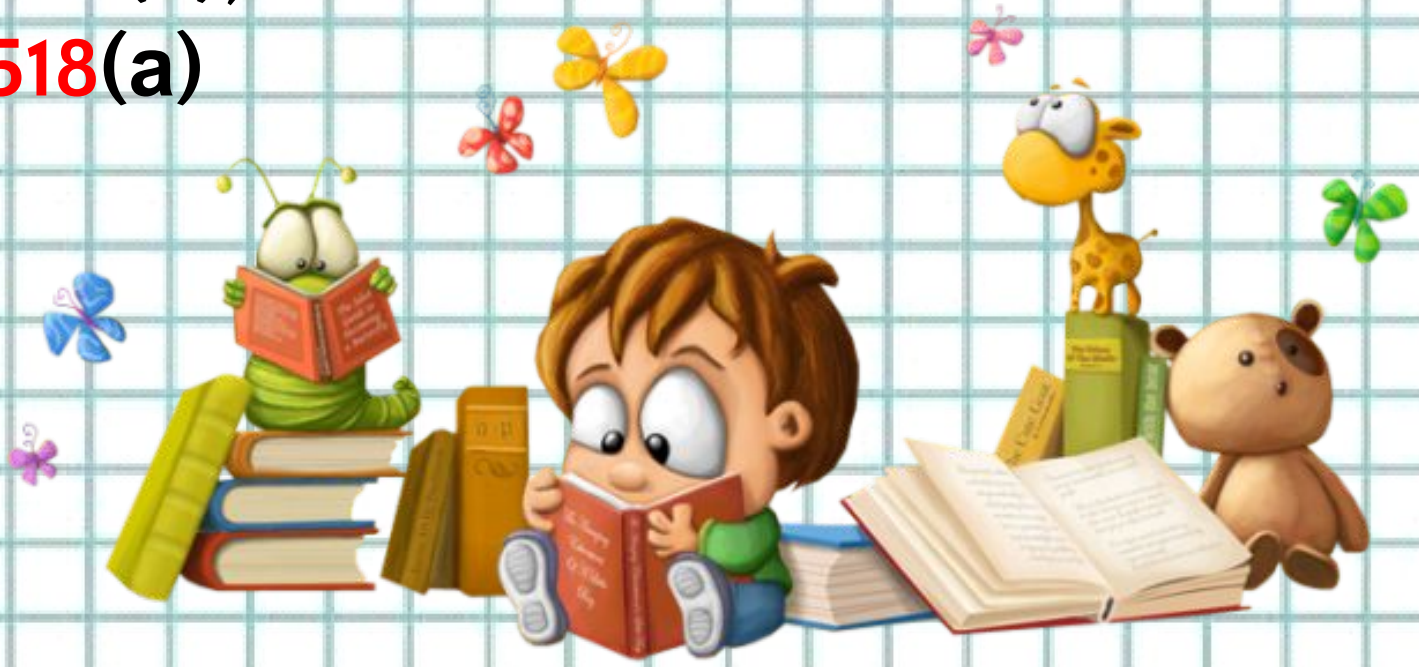

✔№ 515(а),

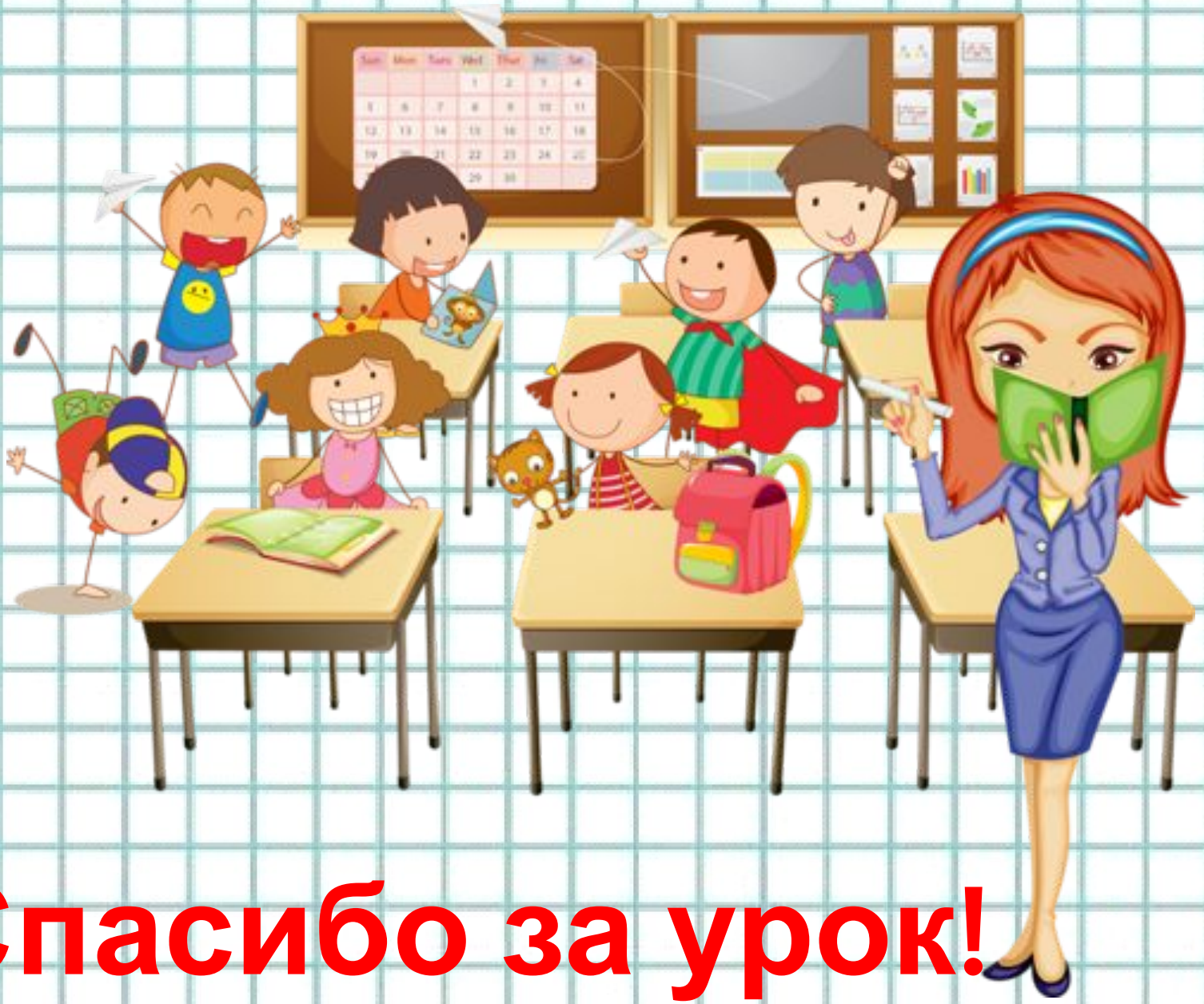

✔№518(а)

Спасибо за урок!