Развивающее занятие для учащихся 1 класса
(внеурочная деятельность по математике)

«Занимательная математика»

ALLDAY.RU

Разминка

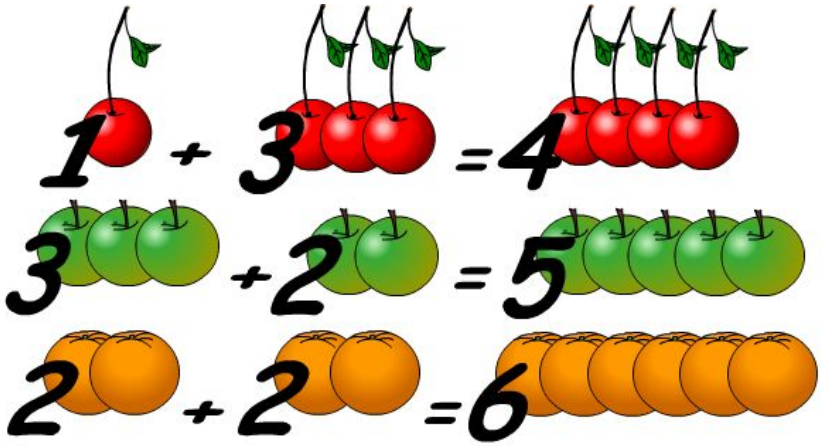

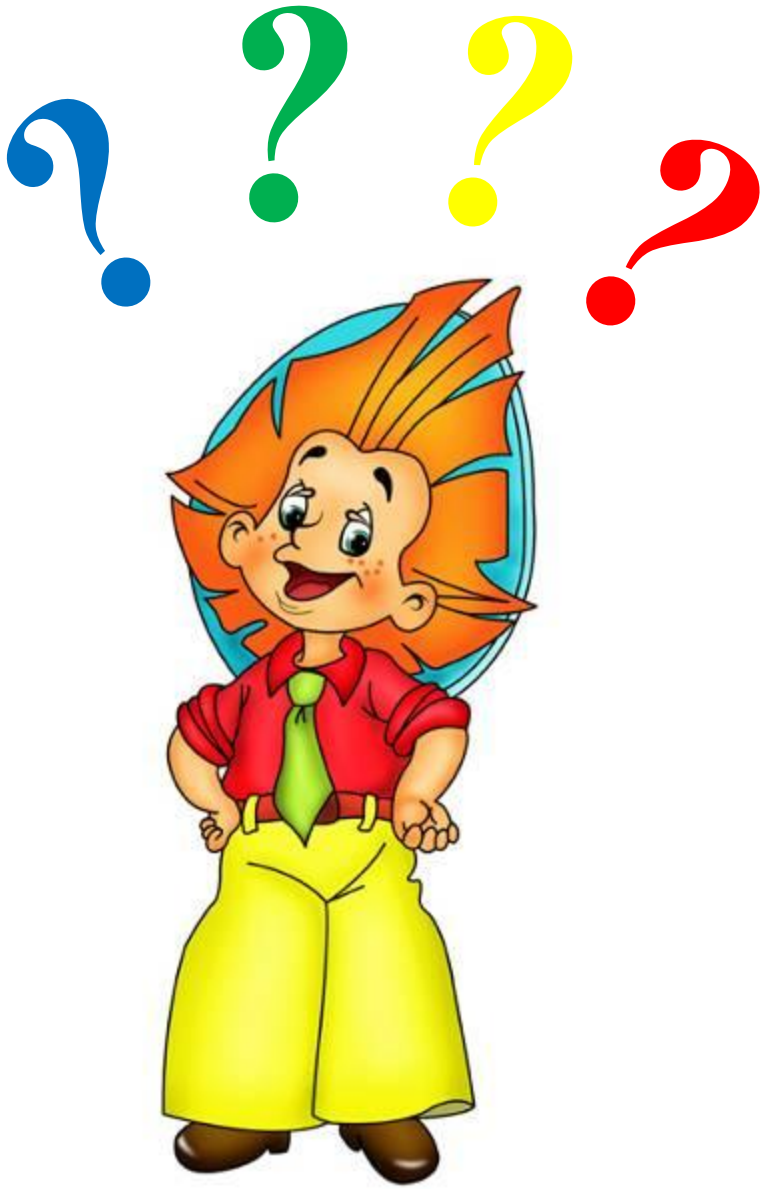

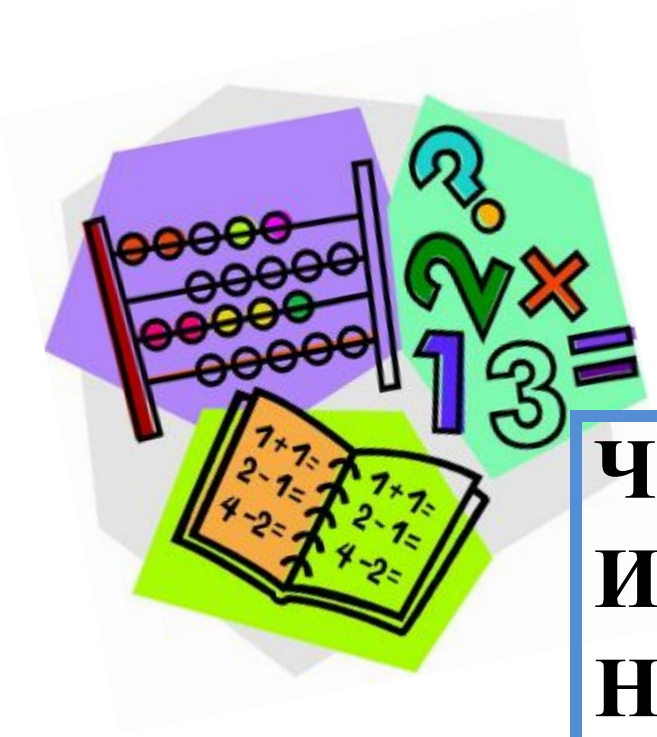

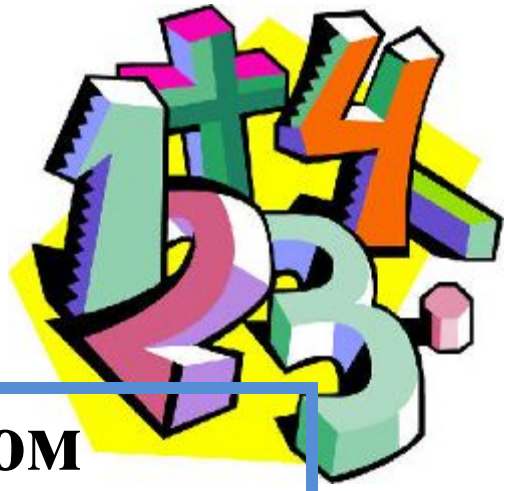

Чтоб врачом, моряком
Или лётчиком стать,
Надо, прежде всего,
МАТЕМАТИКУ знать.
И на свете нет профессии,
Вы заметьте-ка, друзья,
Где бы нам не пригодилась
МА-ТЕ-МА-ТИ-КА!

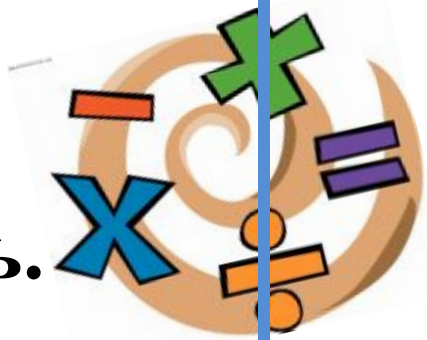

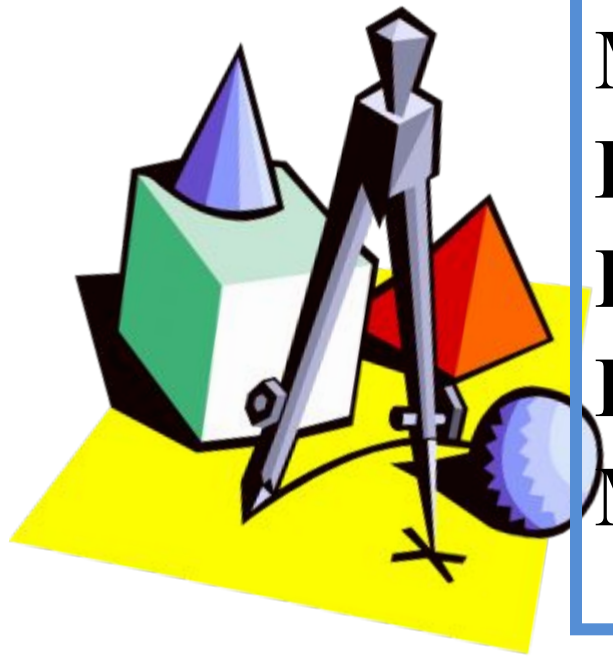

«Математику уже затем следует учить, [illegible] в порядок приводит»

(М.В. [illegible]сов)

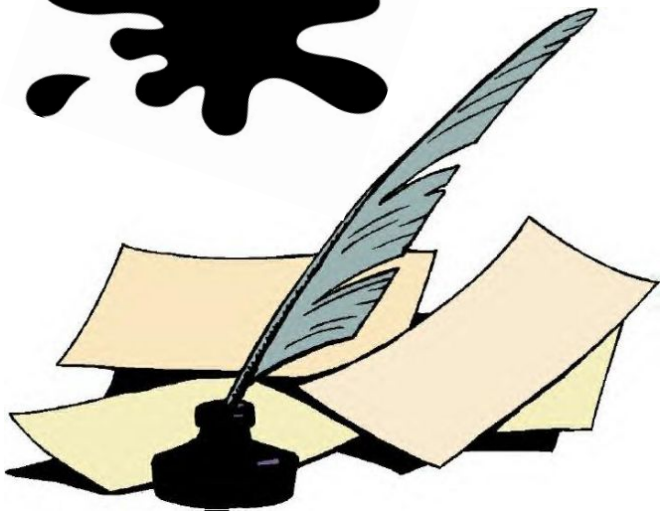

План выполнения заданий:

1. Решение выражений.
2. Задания на развитие внимания.
3. Группировка фигур.
4. Счет фигур.
5. Найди и раскрась.
6. Реши задачу.
7. Учись рассуждать.

Поиграем в игру «ФУТБОЛ»

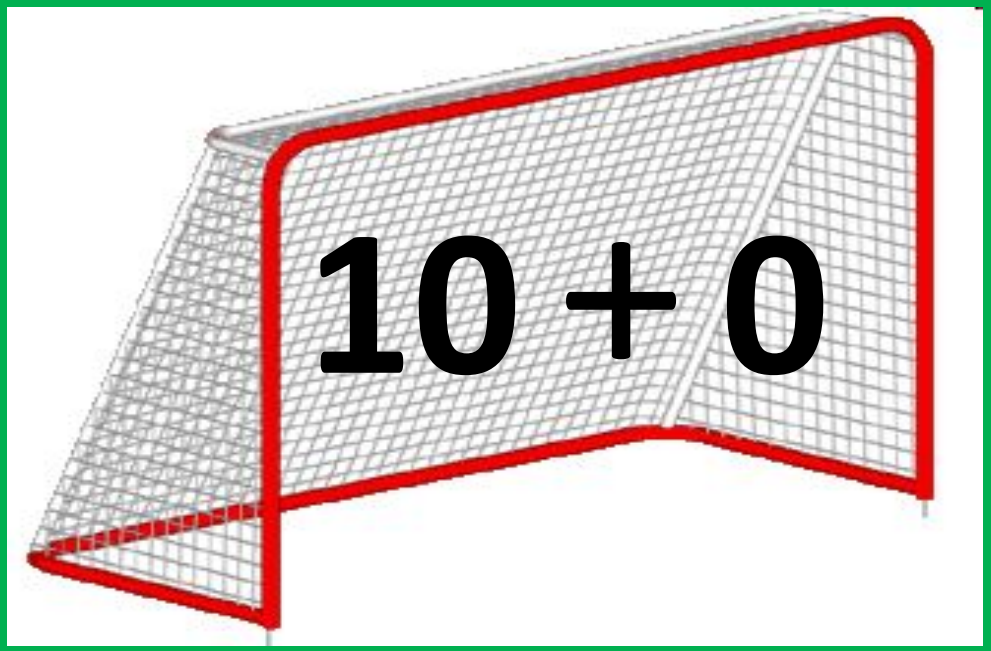

MAMO!

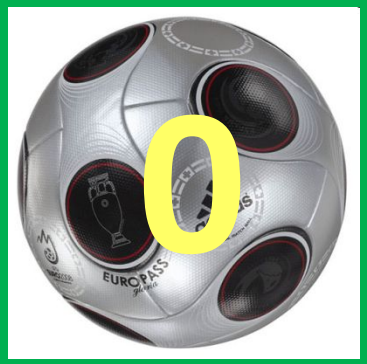

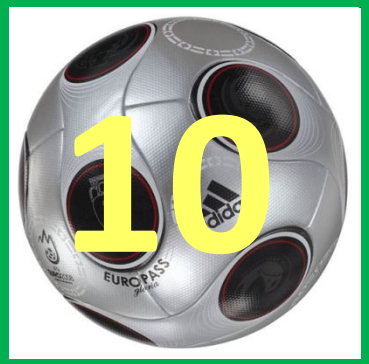

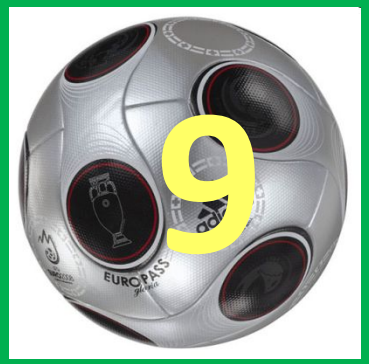

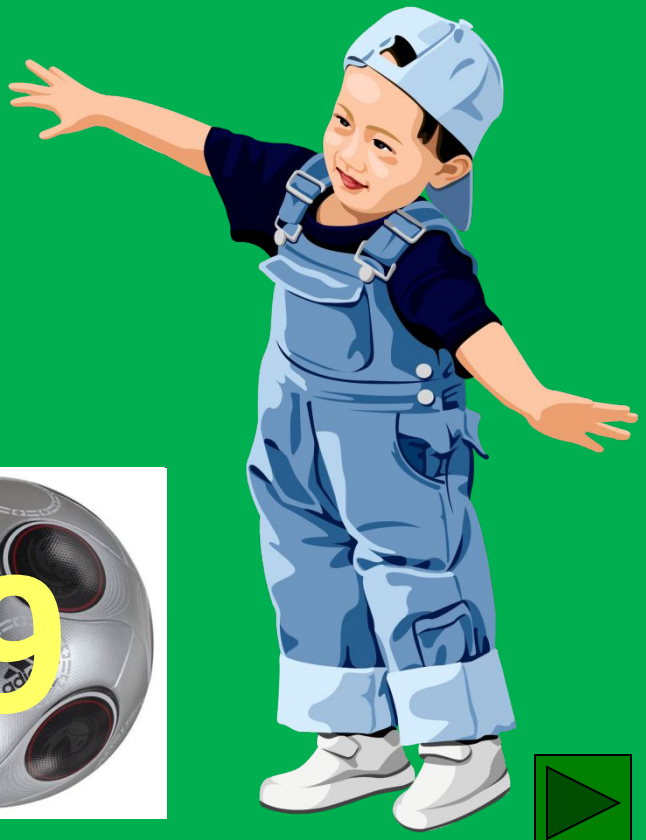

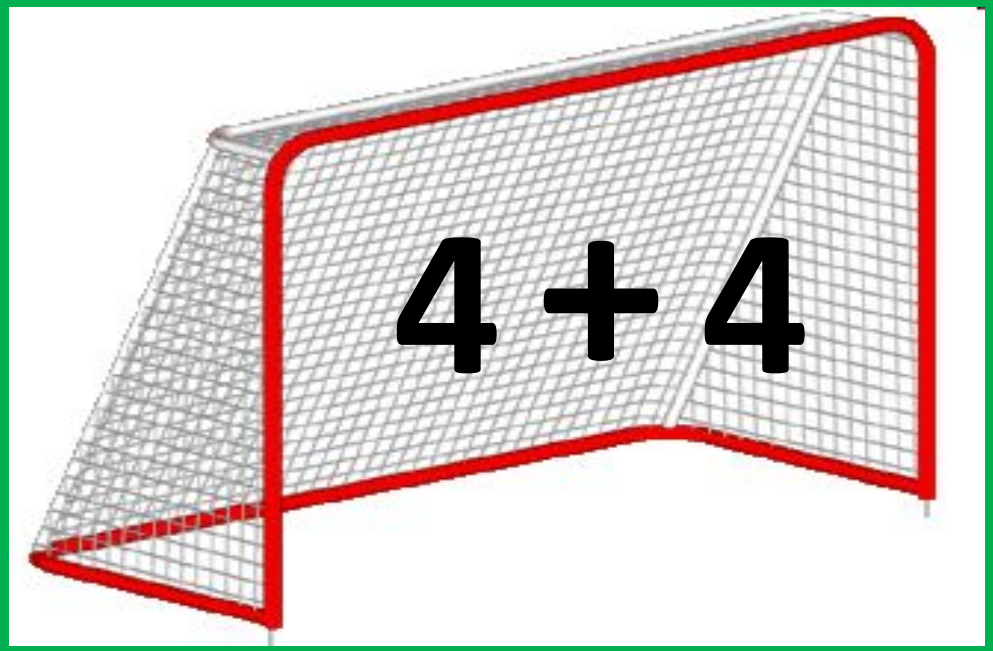

MAMO!

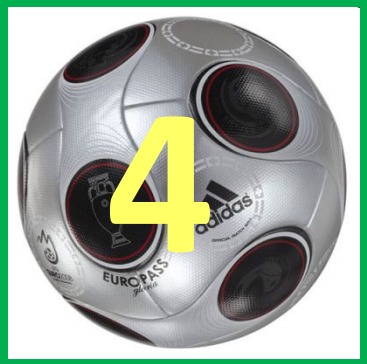

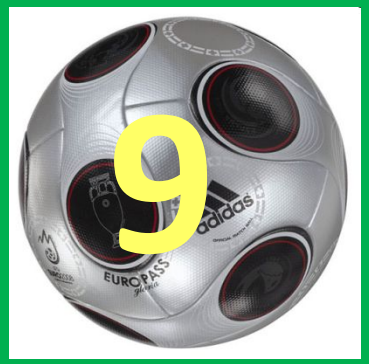

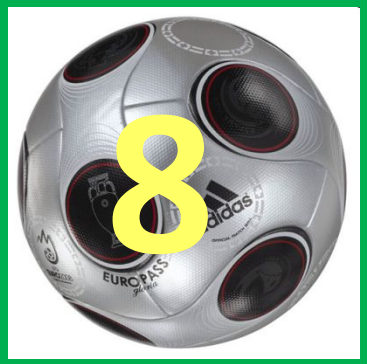

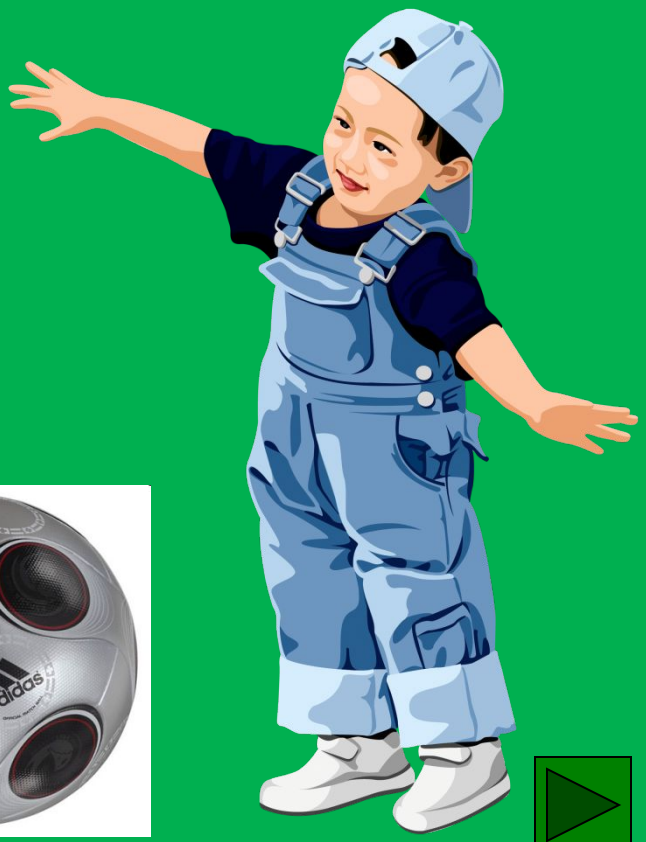

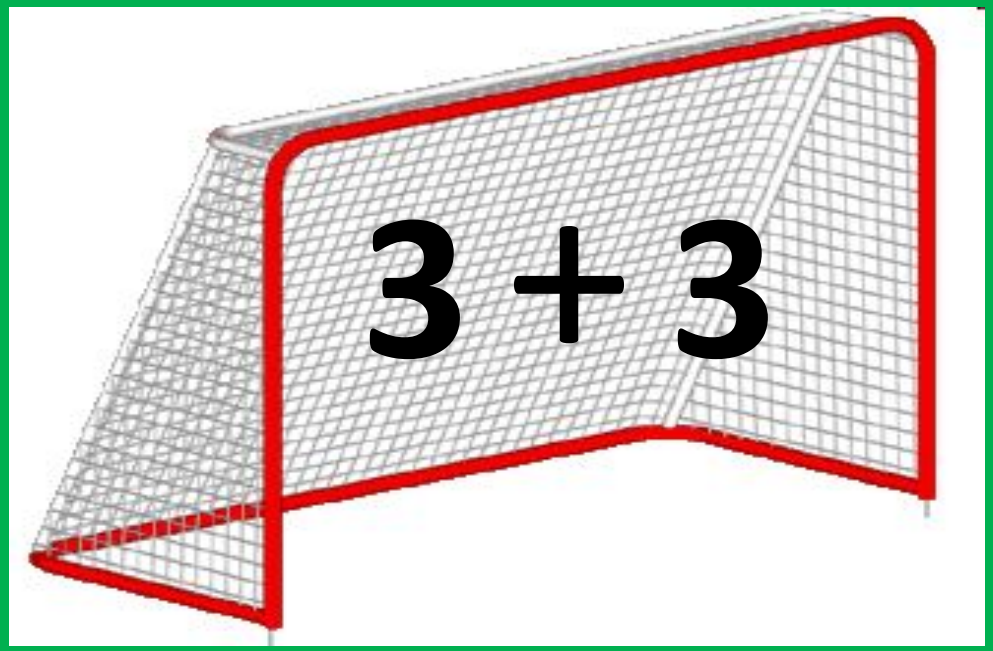

MAMO!

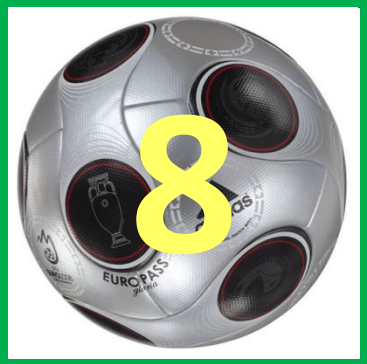

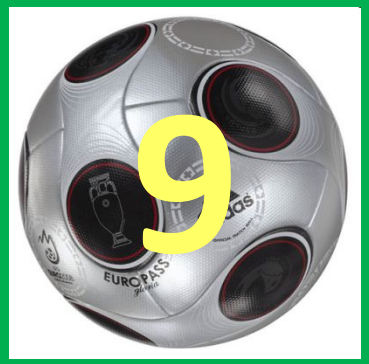

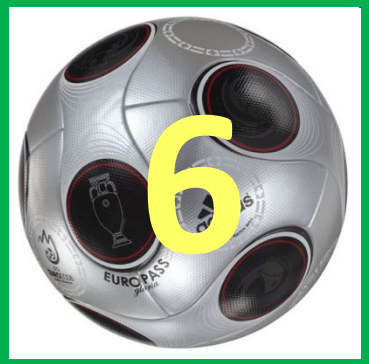

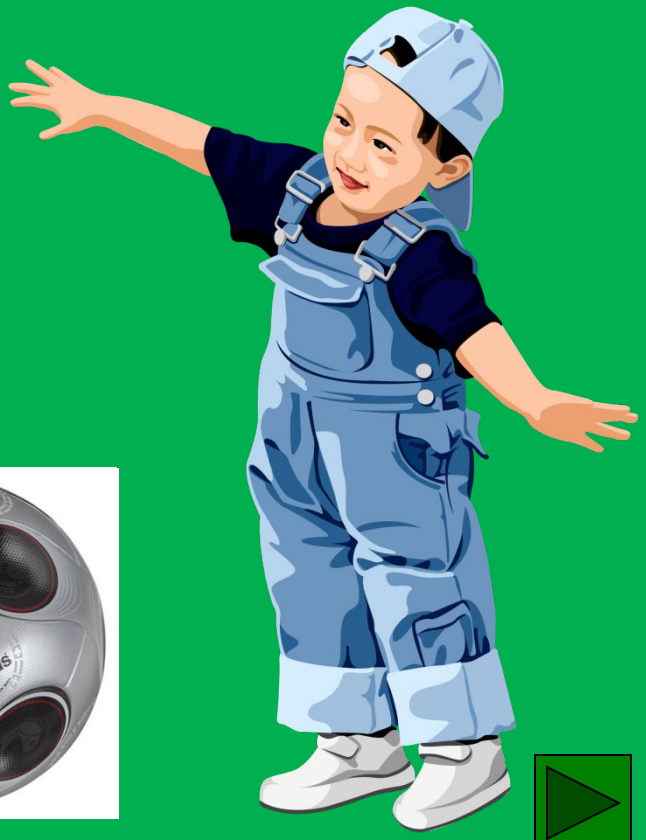

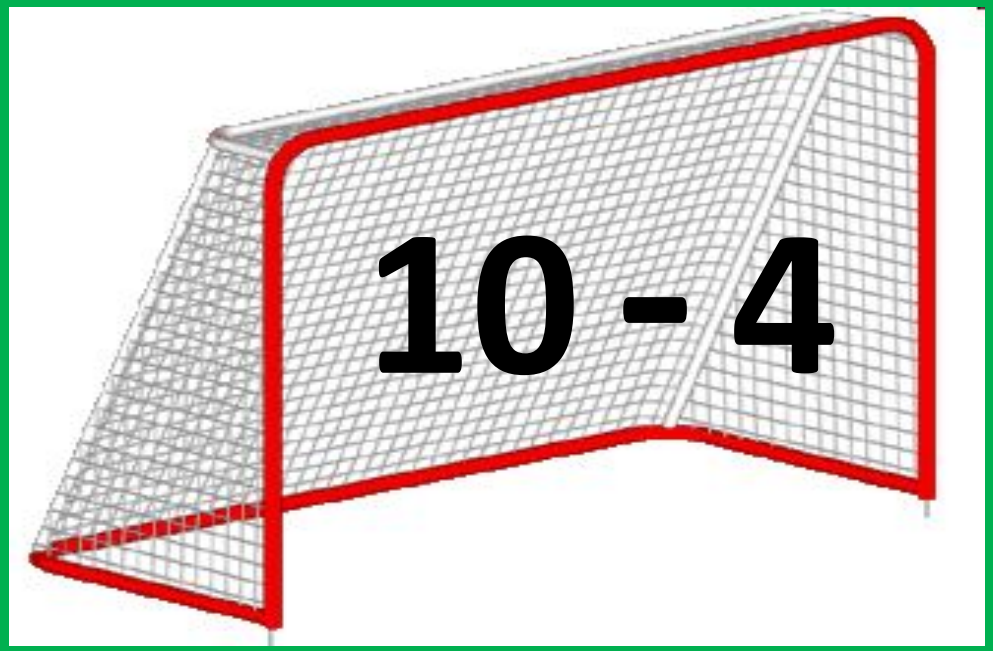

Mamb!

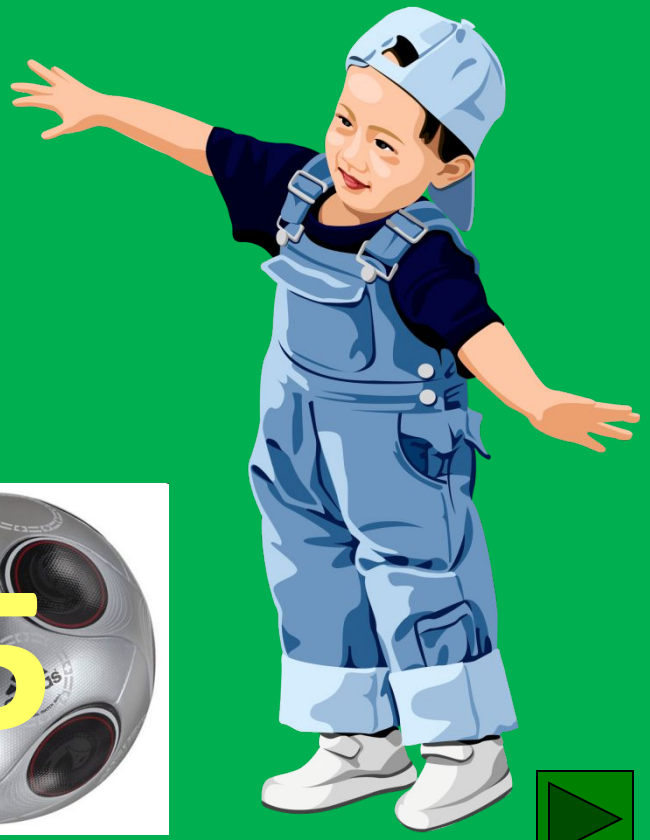

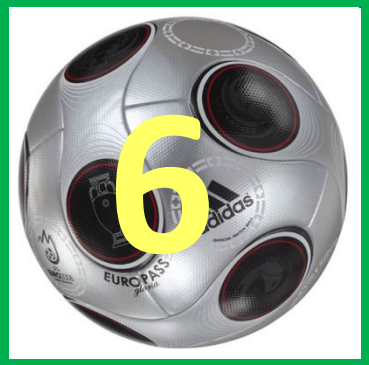

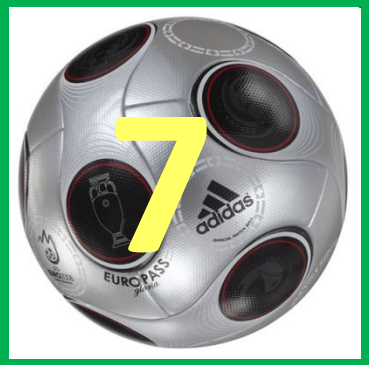

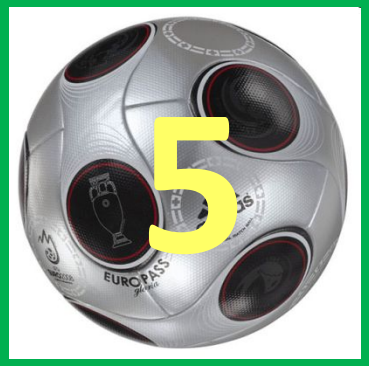

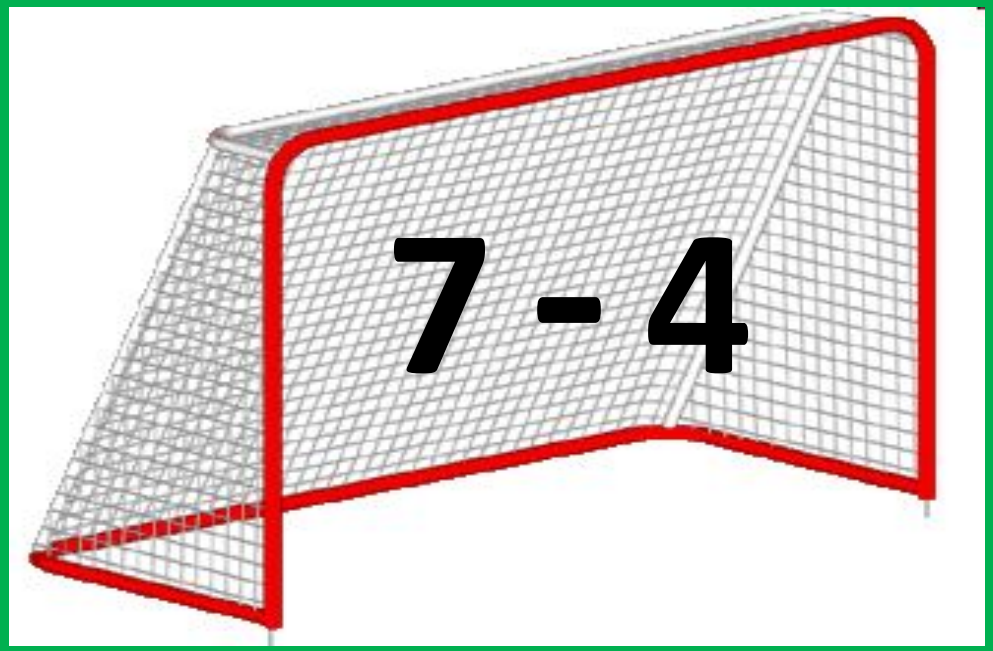

MAMO!

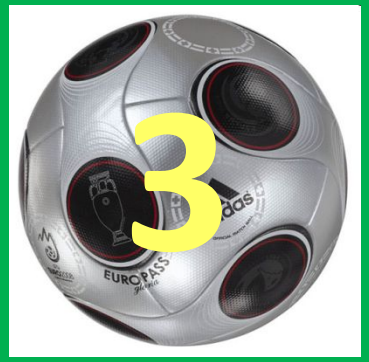

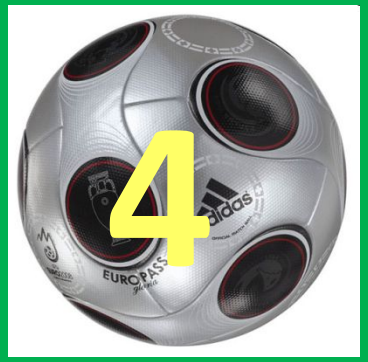

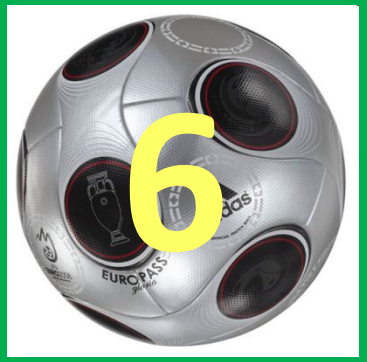

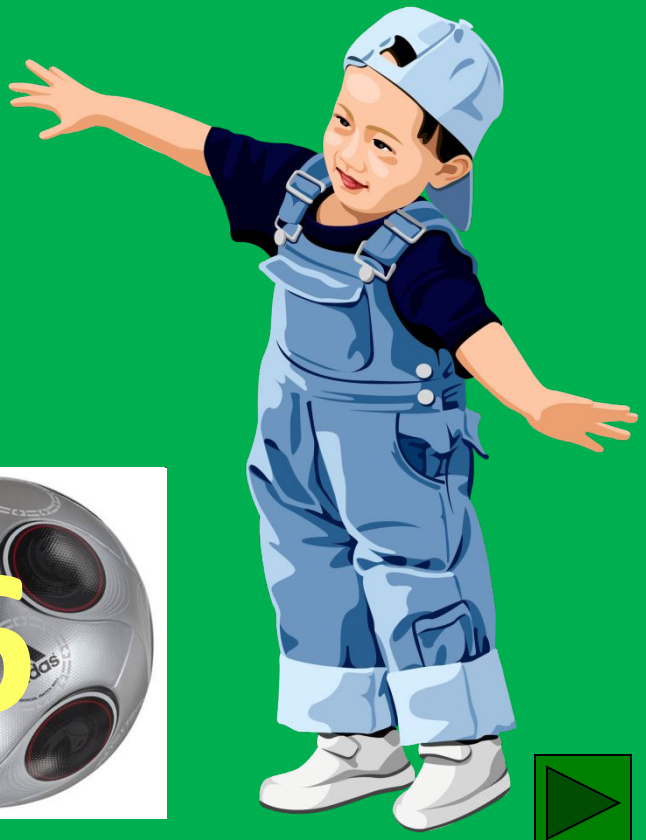

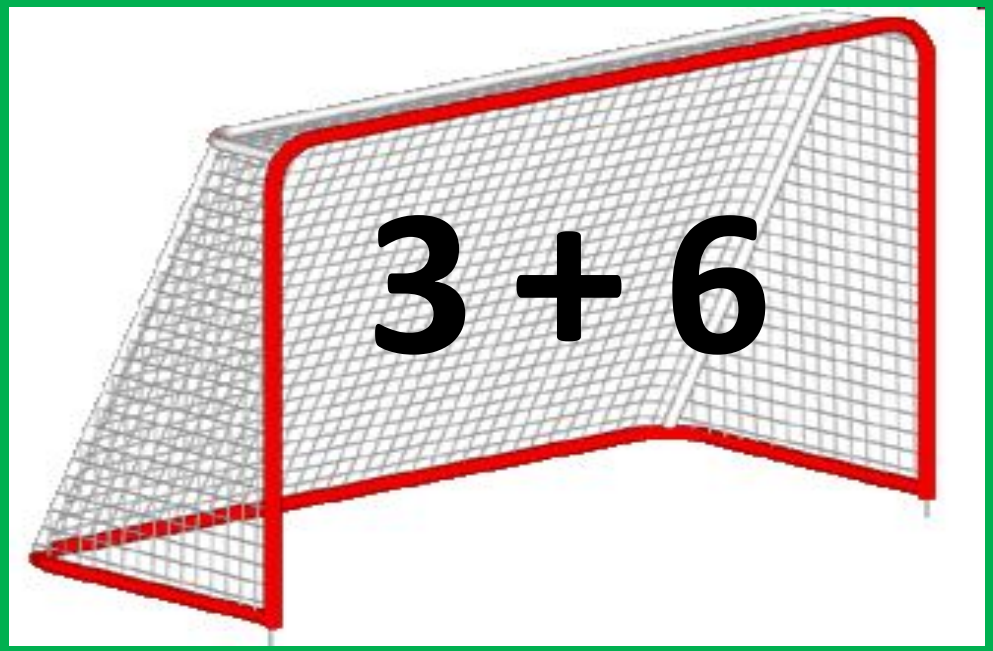

MAMO!

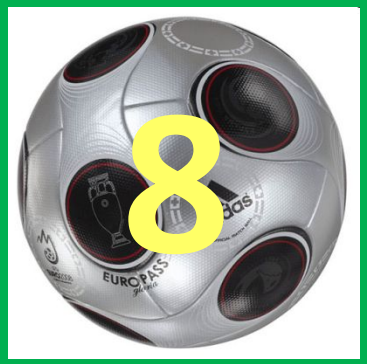

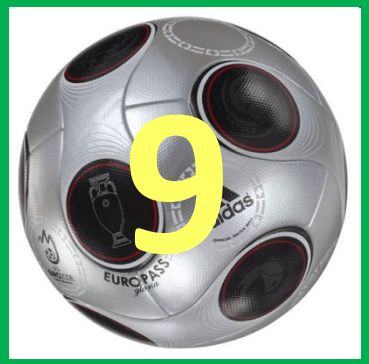

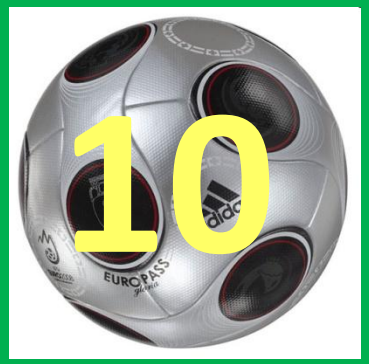

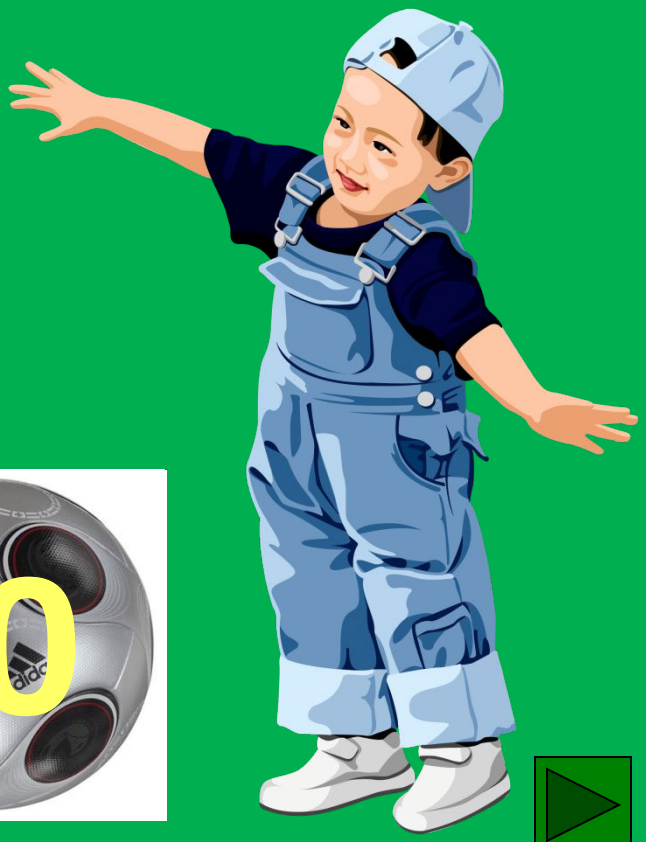

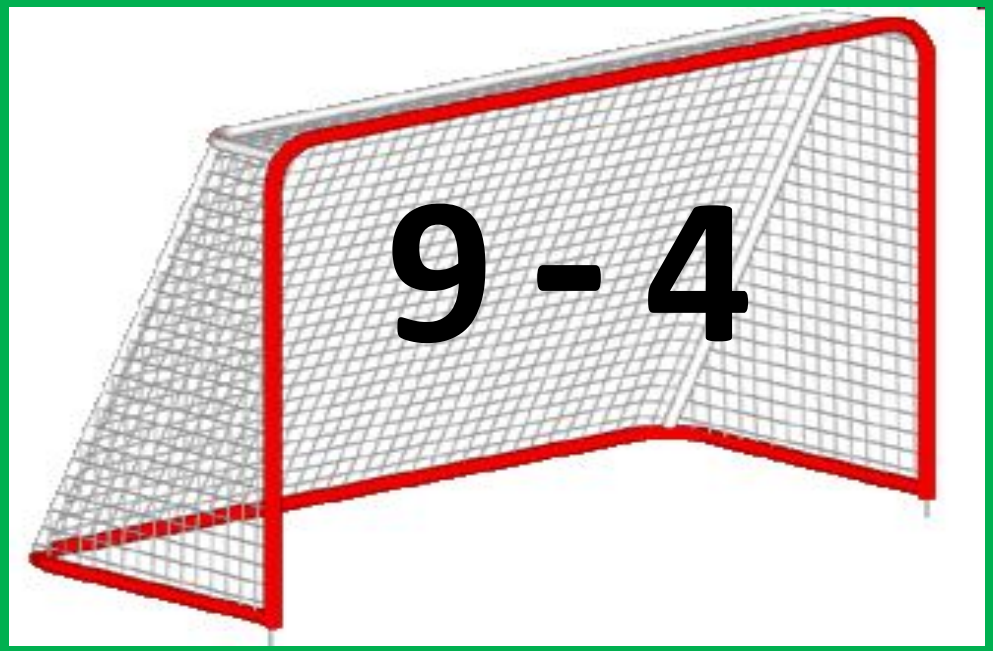

MAMO!

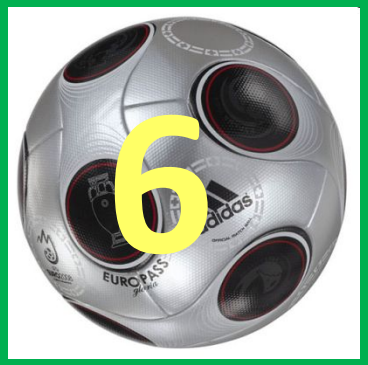

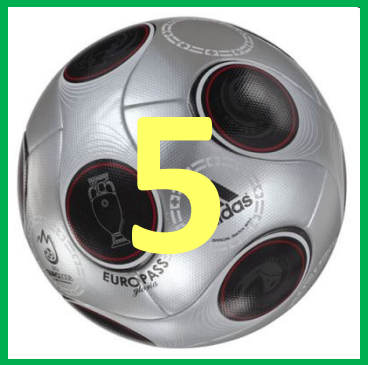

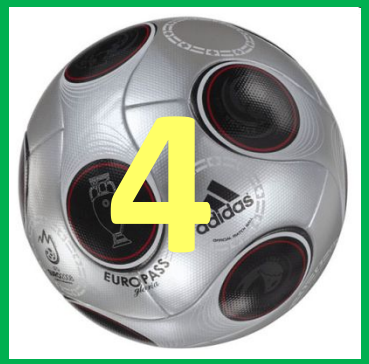

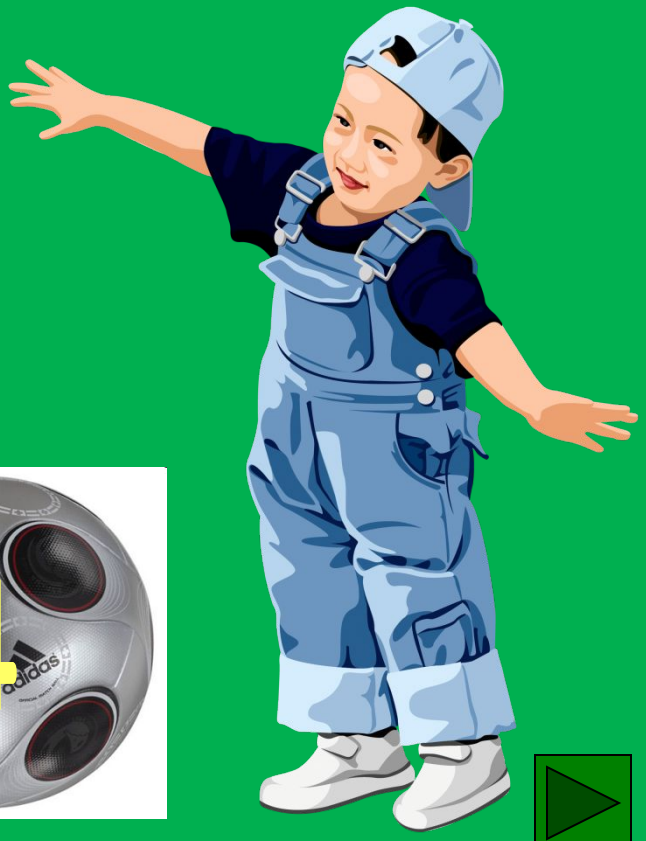

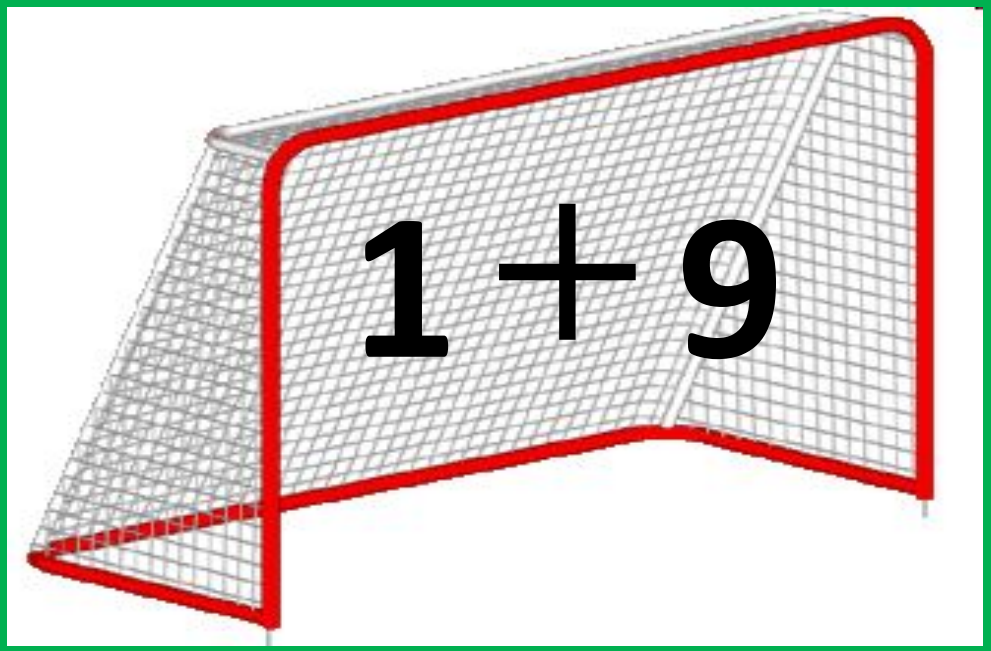

MAMO!

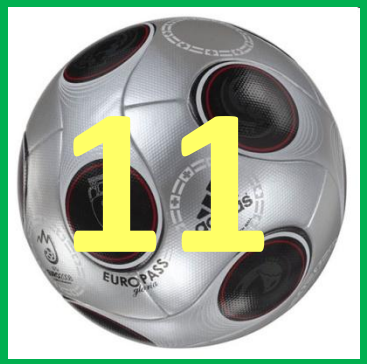

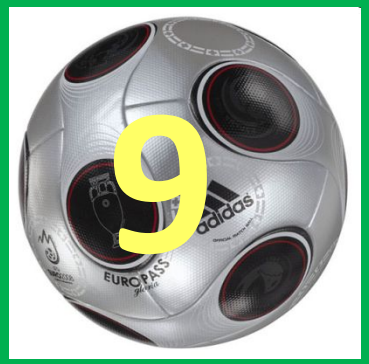

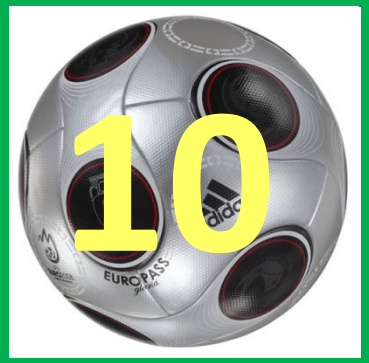

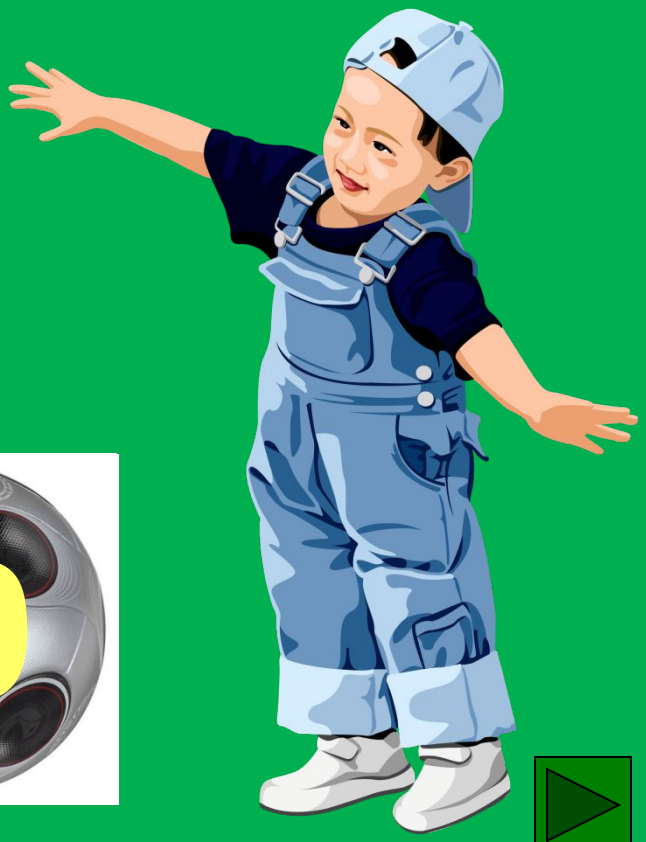

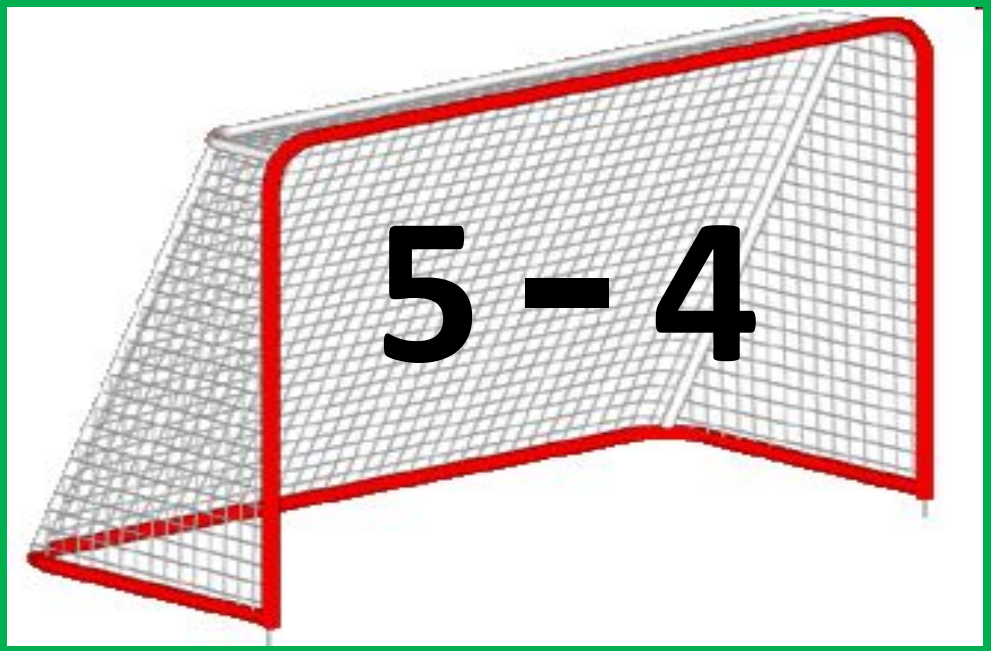

MAMO!

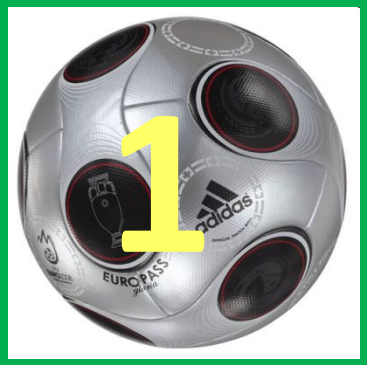

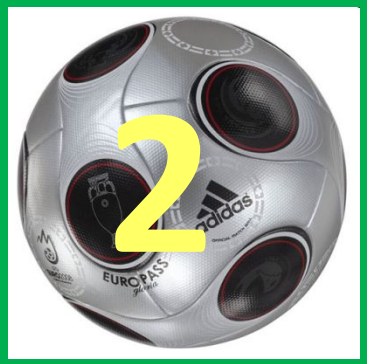

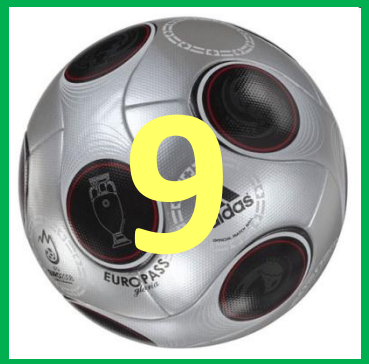

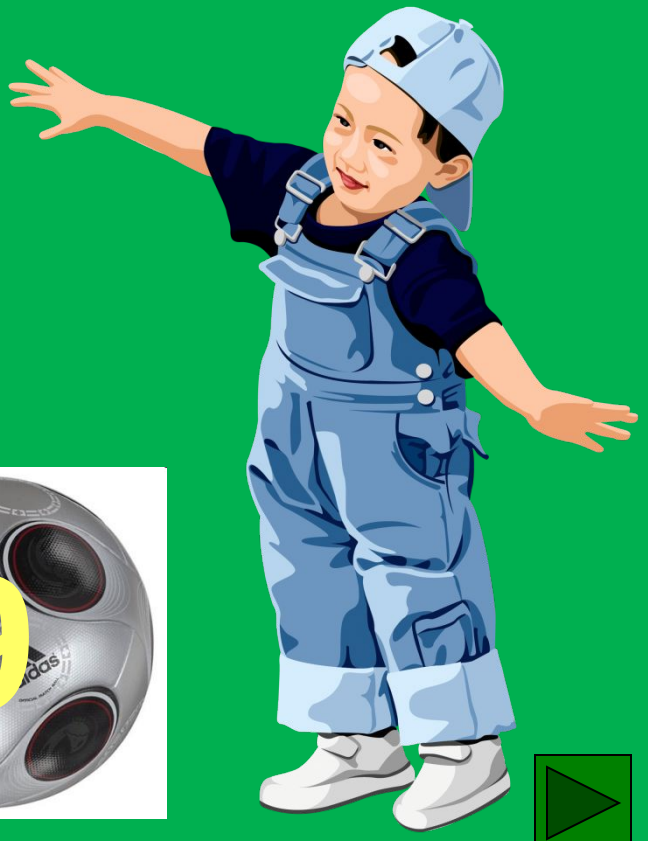

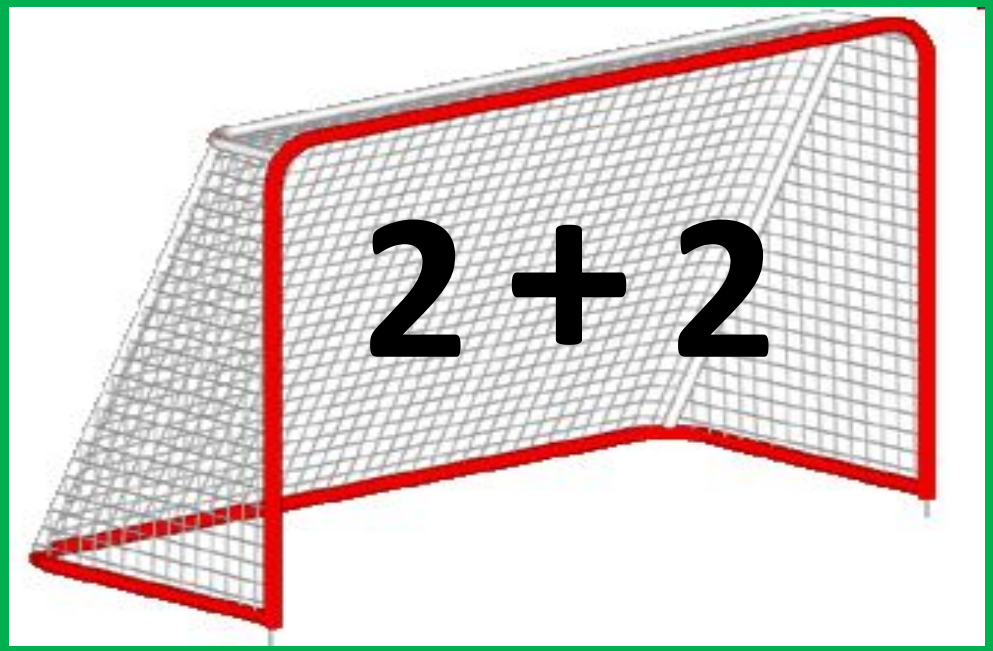

MAMO!

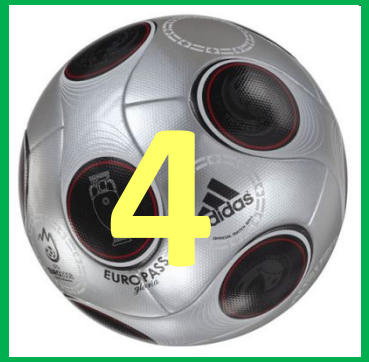

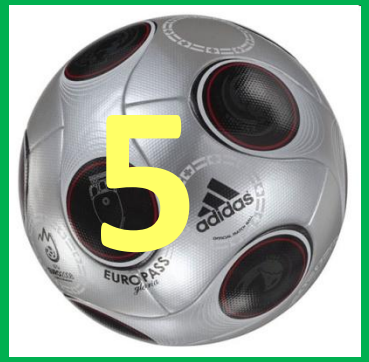

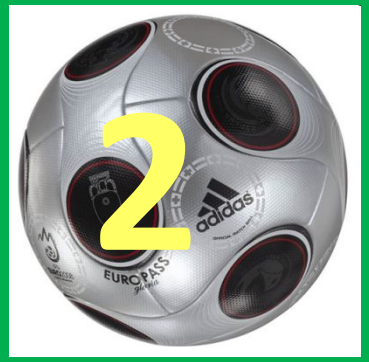

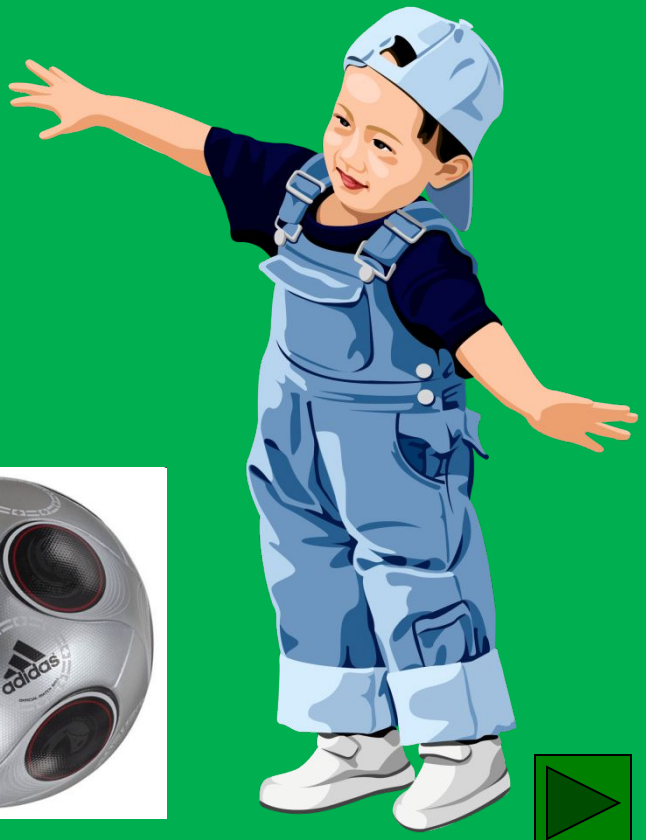

«Математику уже затем следует учить, ЧТО она [illegible] в порядок приучит»

(М.В. [illegible]сов)

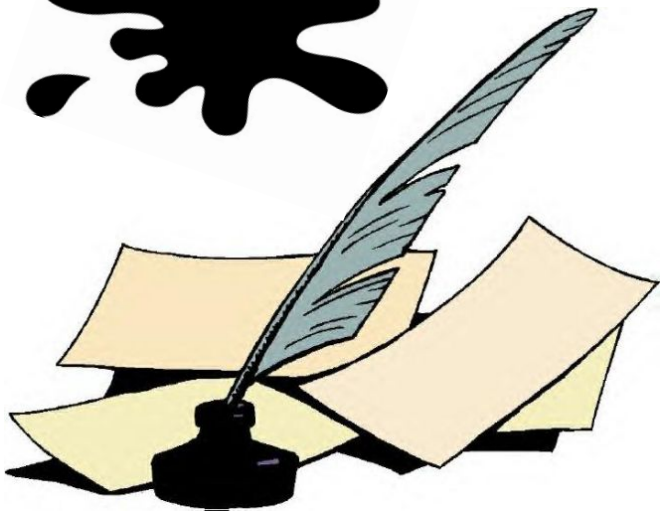

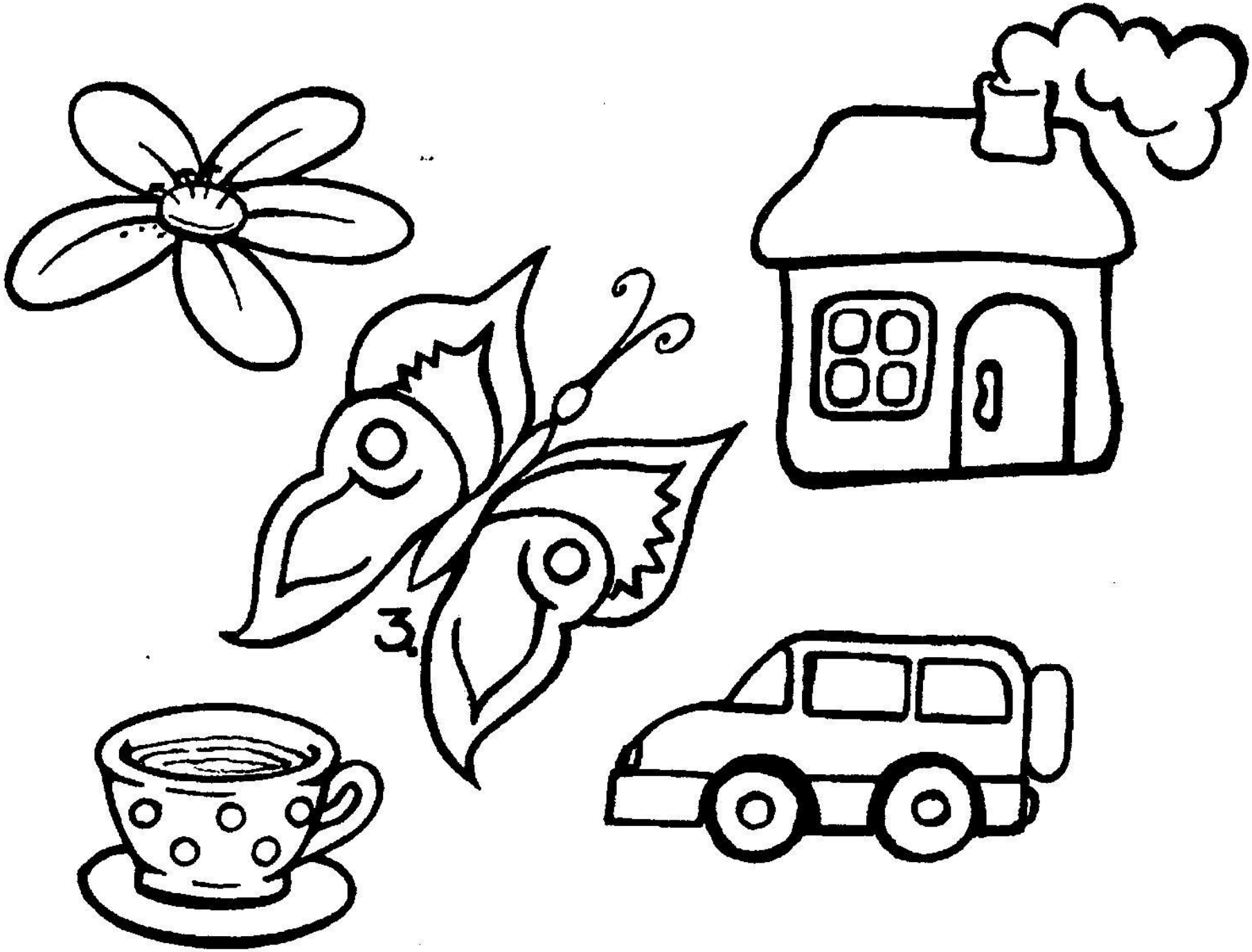

Посмотрите на рисунок 15 секунд. Постарайтесь запомнить все, что изображено на рисунке.

3

Постарайтесь ответить на следующие вопросы:

1.

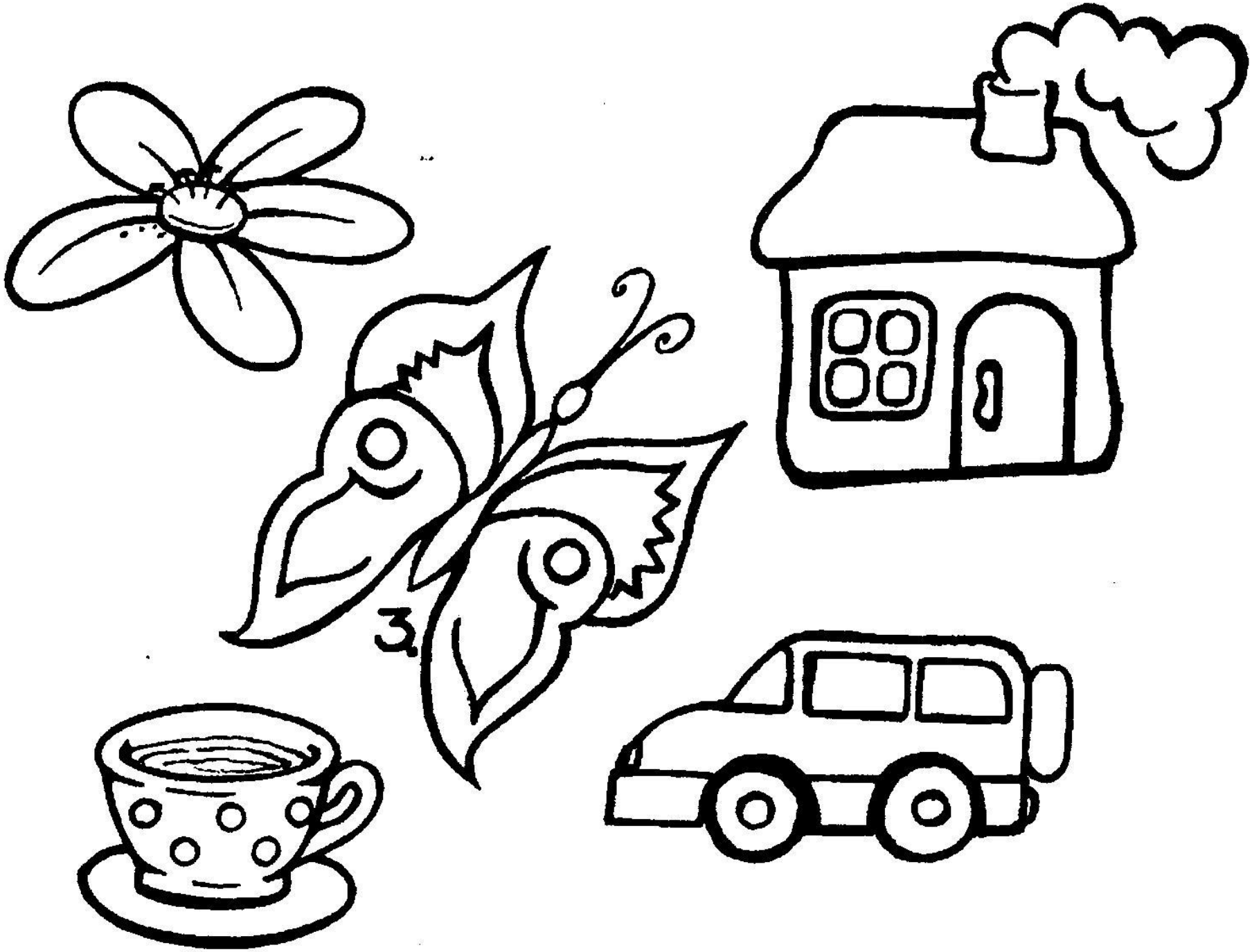

Сколько лепестков у цветка?

3

Постарайтесь ответить на следующие вопросы:

2.

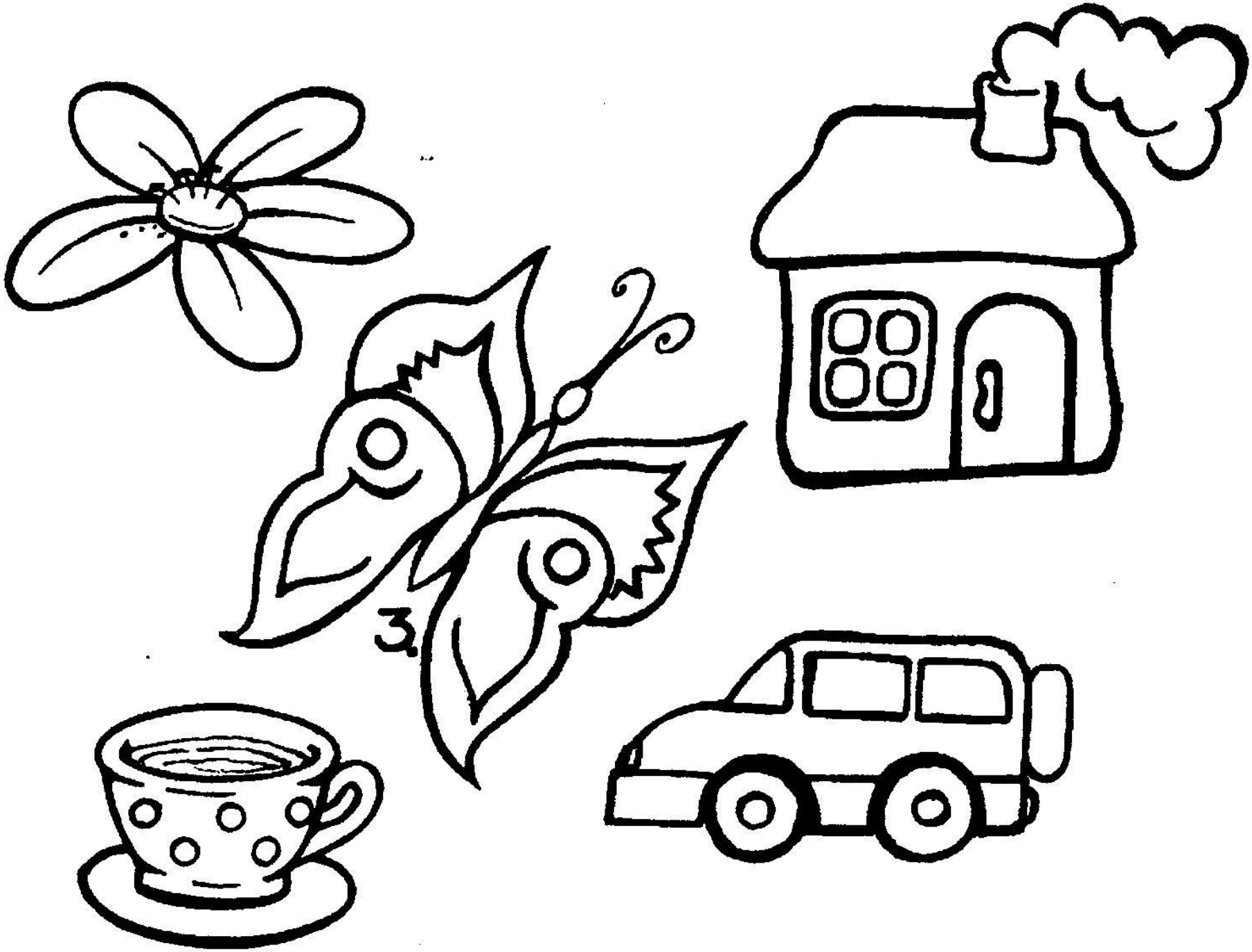

Какой предмет изображен под номером 3?

3

Постарайтесь ответить на следующие вопросы:

3.

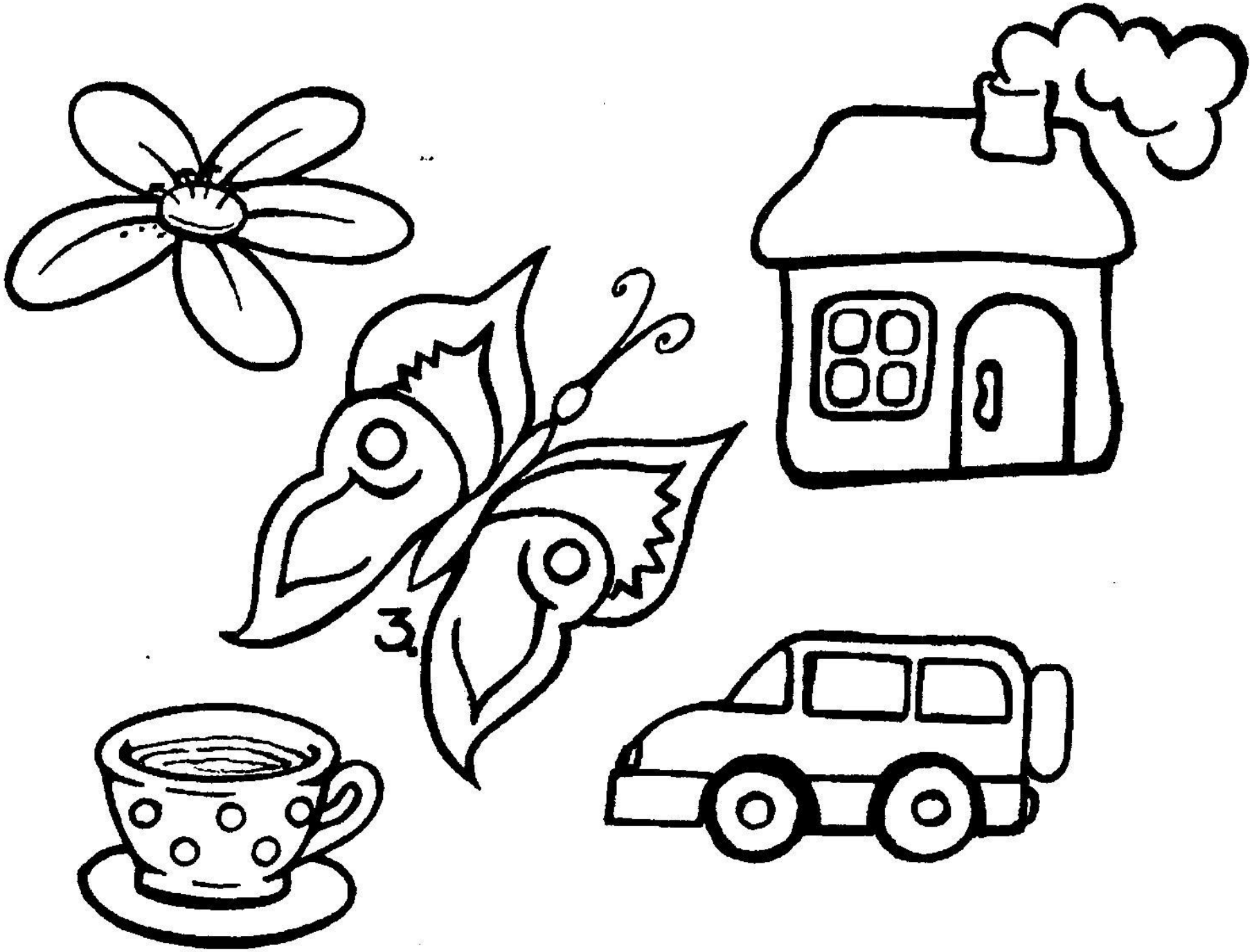

Есть ли ручка на двери дома?

3

Постарайтесь ответить на следующие вопросы:

4.

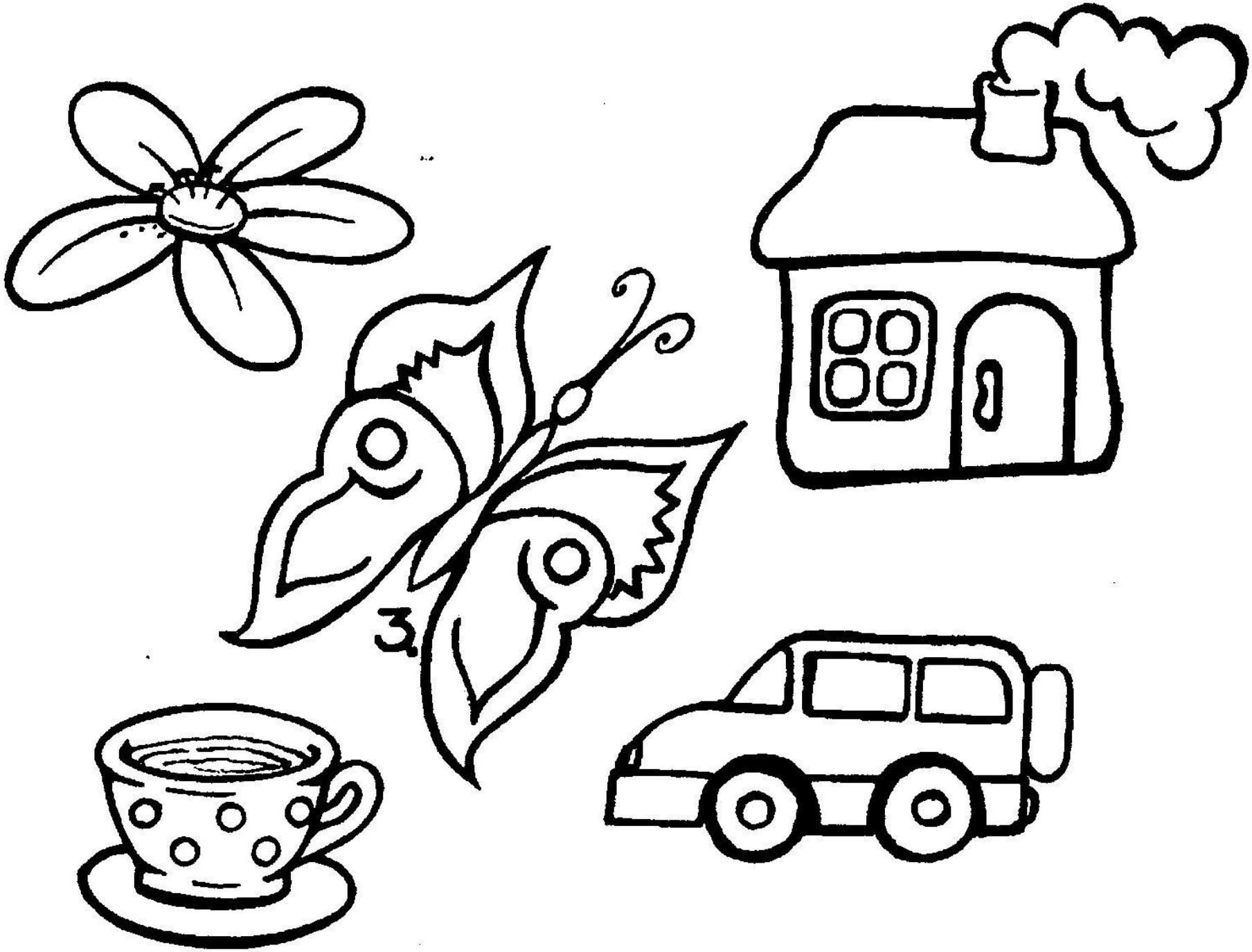

В какую сторону едет машина?

3

Постарайтесь ответить на следующие вопросы:

5.

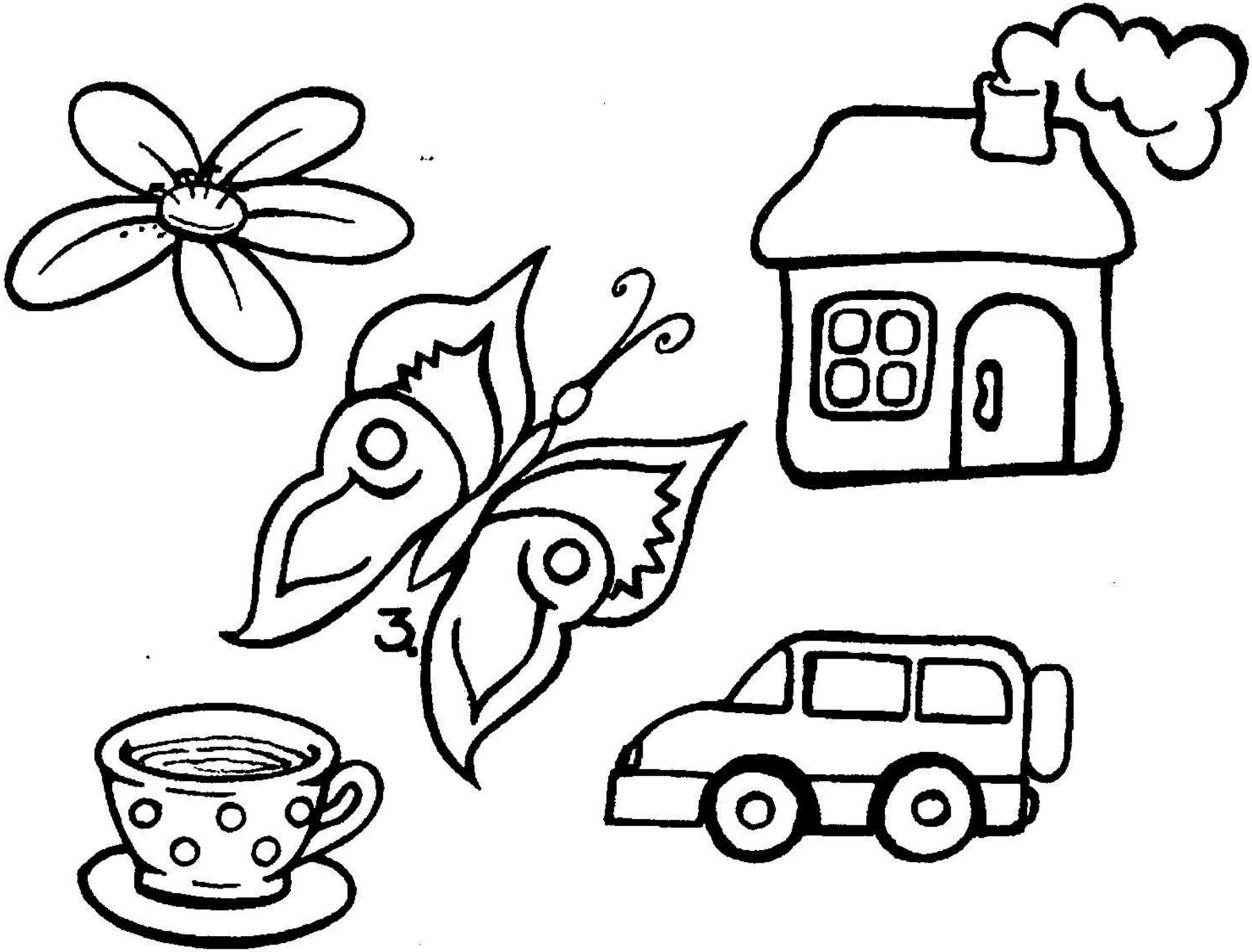

Есть ли в чашке вода?

3

Постарайтесь ответить на следующие вопросы:

6.

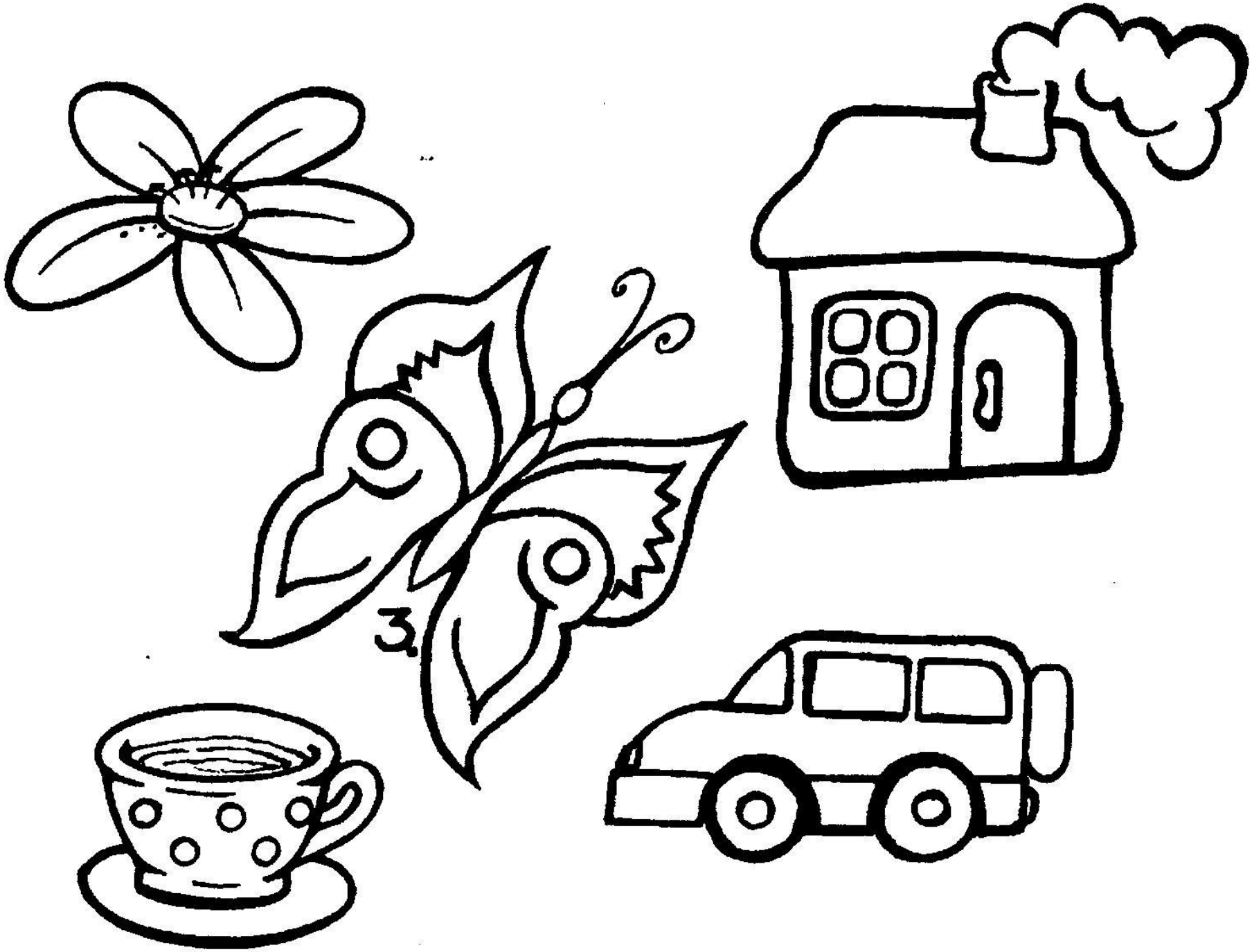

Сколько предметов изображено на рисунке?

3

«Математику уже затем следует учить, что ОНА [illegible] в порядок приводит»

(М.В. [illegible]сов)

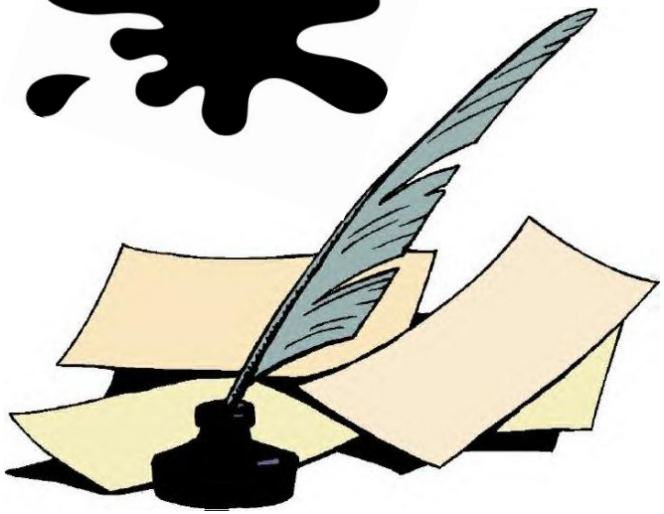

Группировка фигур

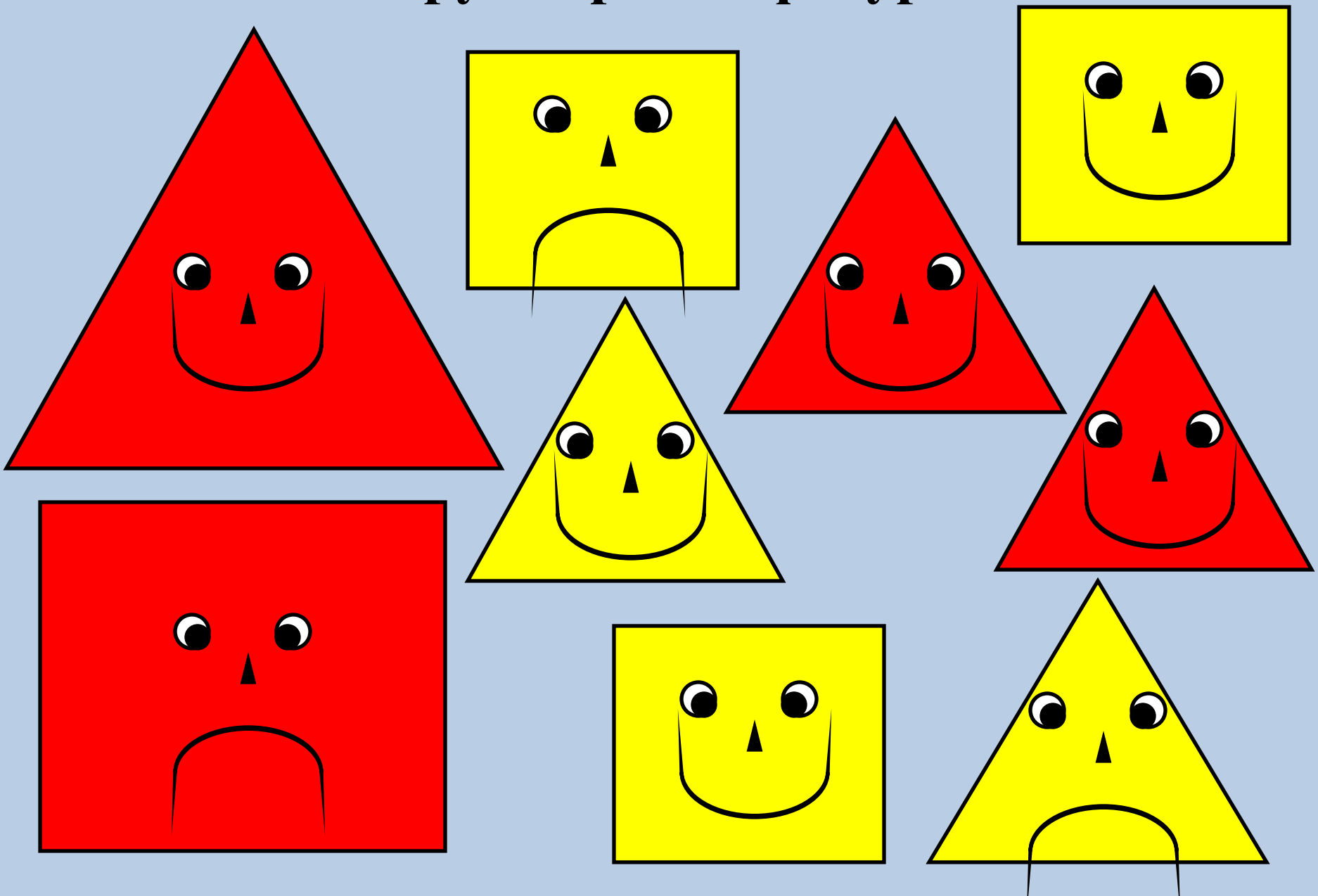

1 вариант

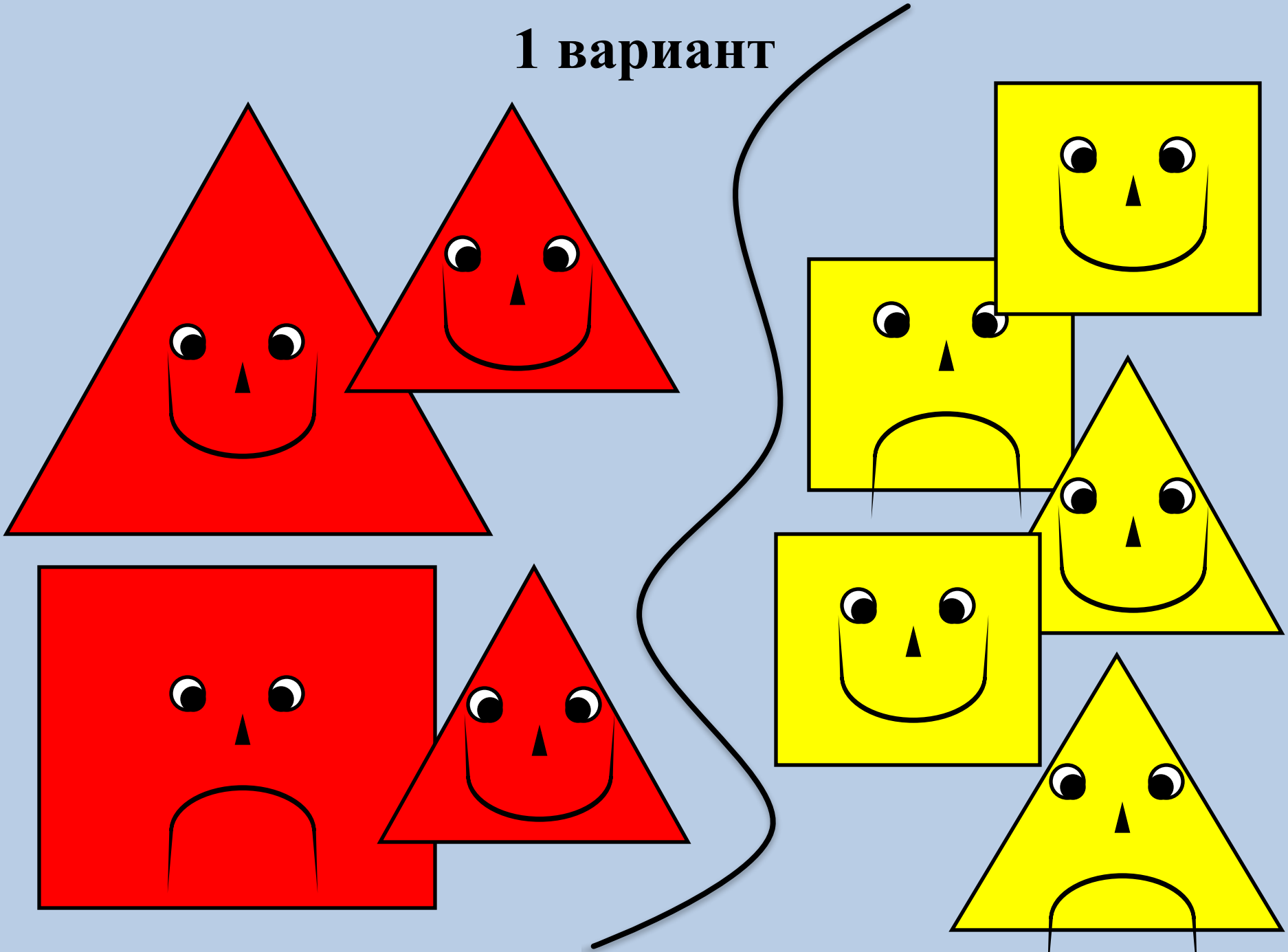

2 вариант

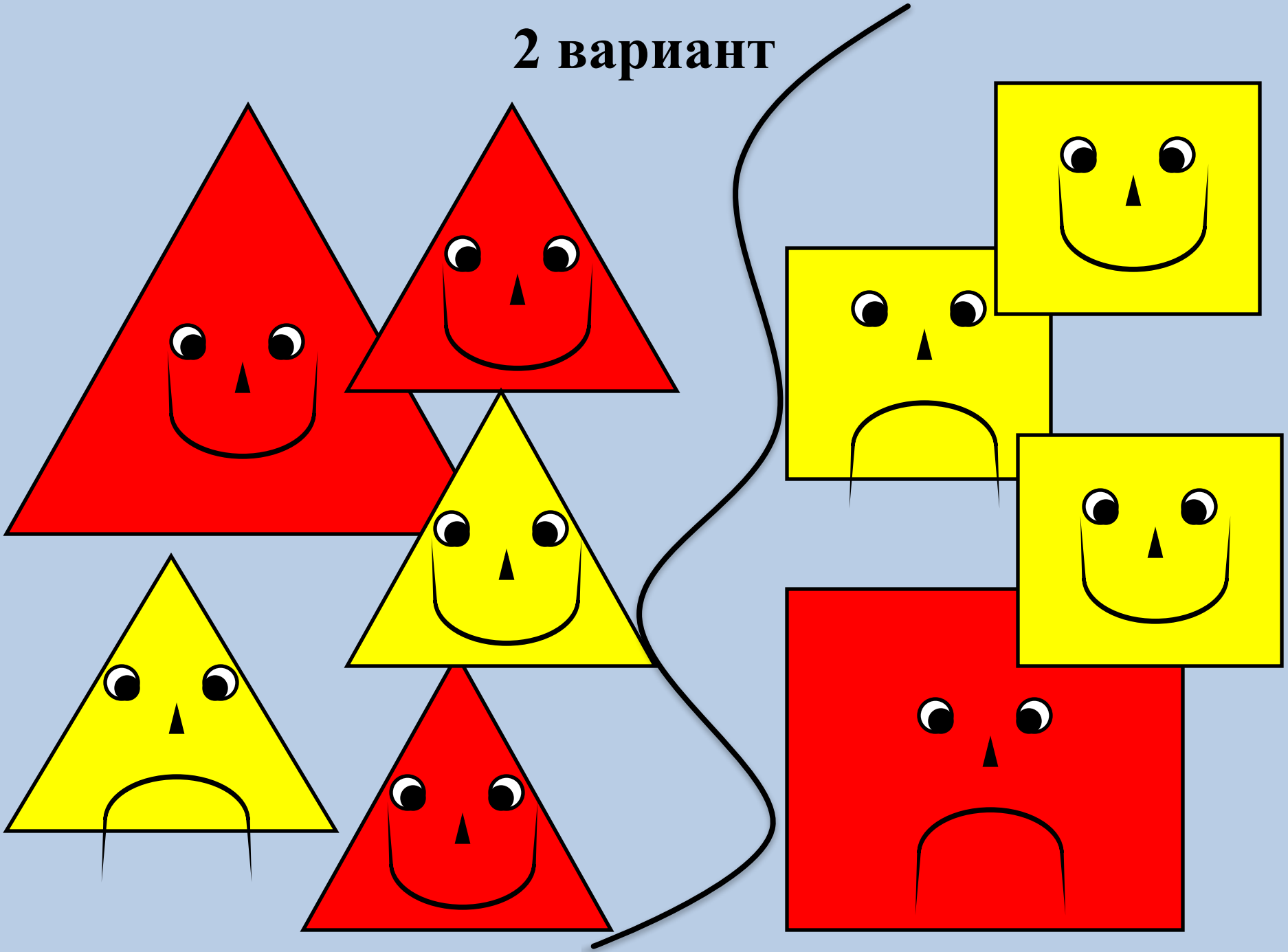

3 вариант

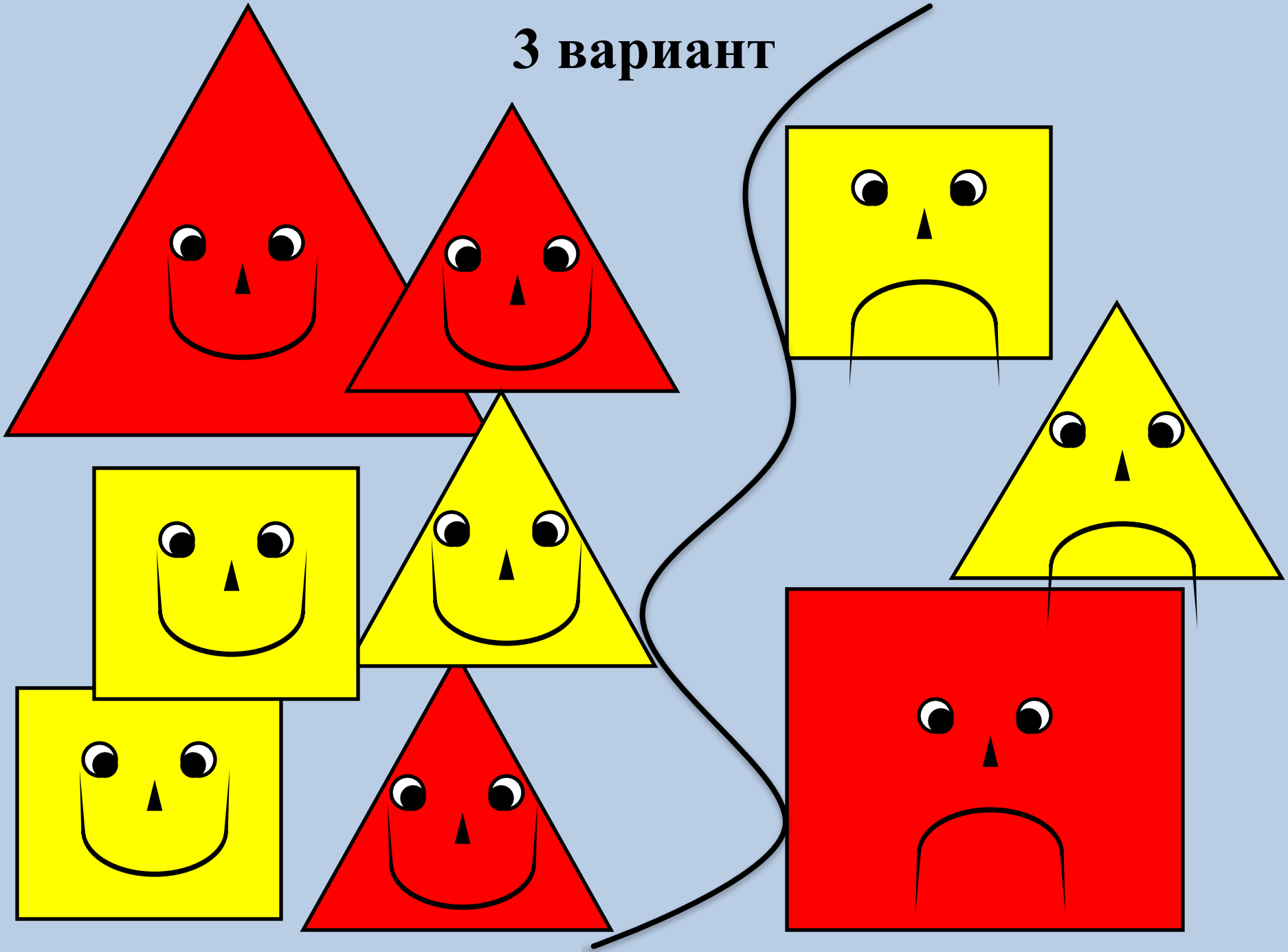

4 вариант

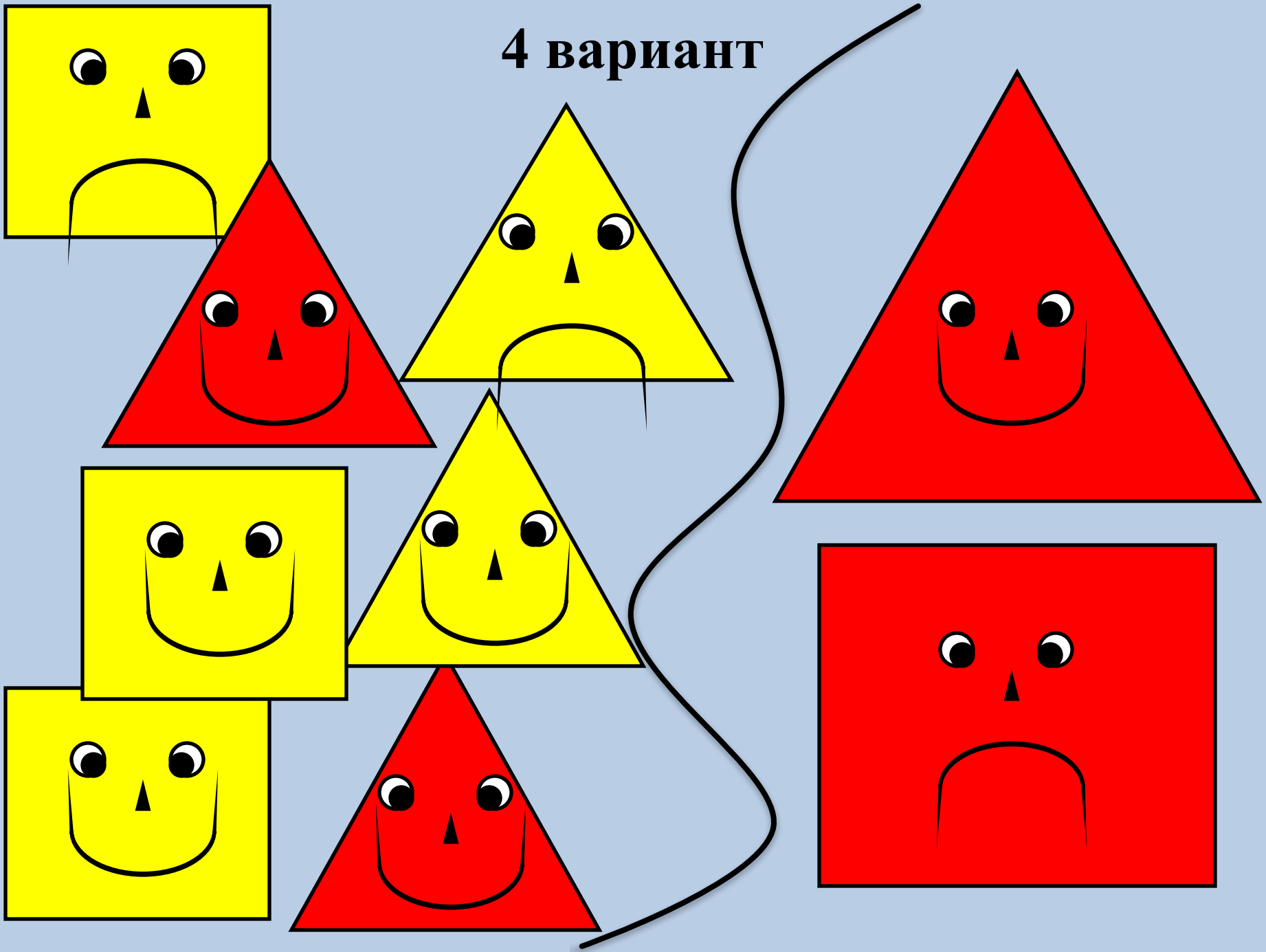

«Математику уже затем следует учить, что она УМ в порядок приводит»

(М.В. Ломоносов)

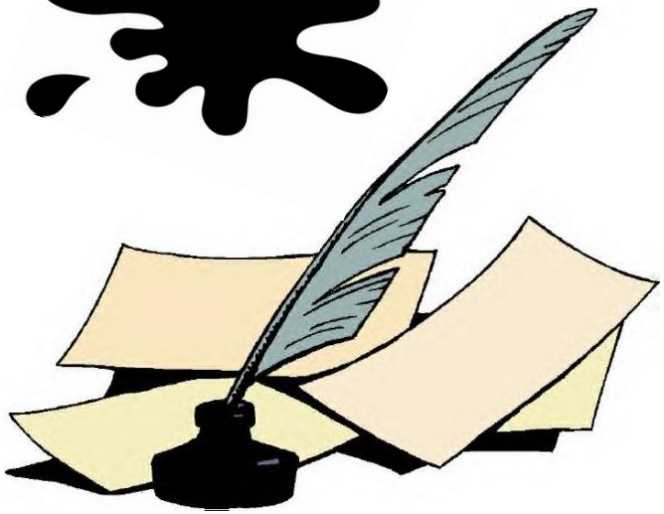

Сосчитайте, сколько здесь прямоугольников?

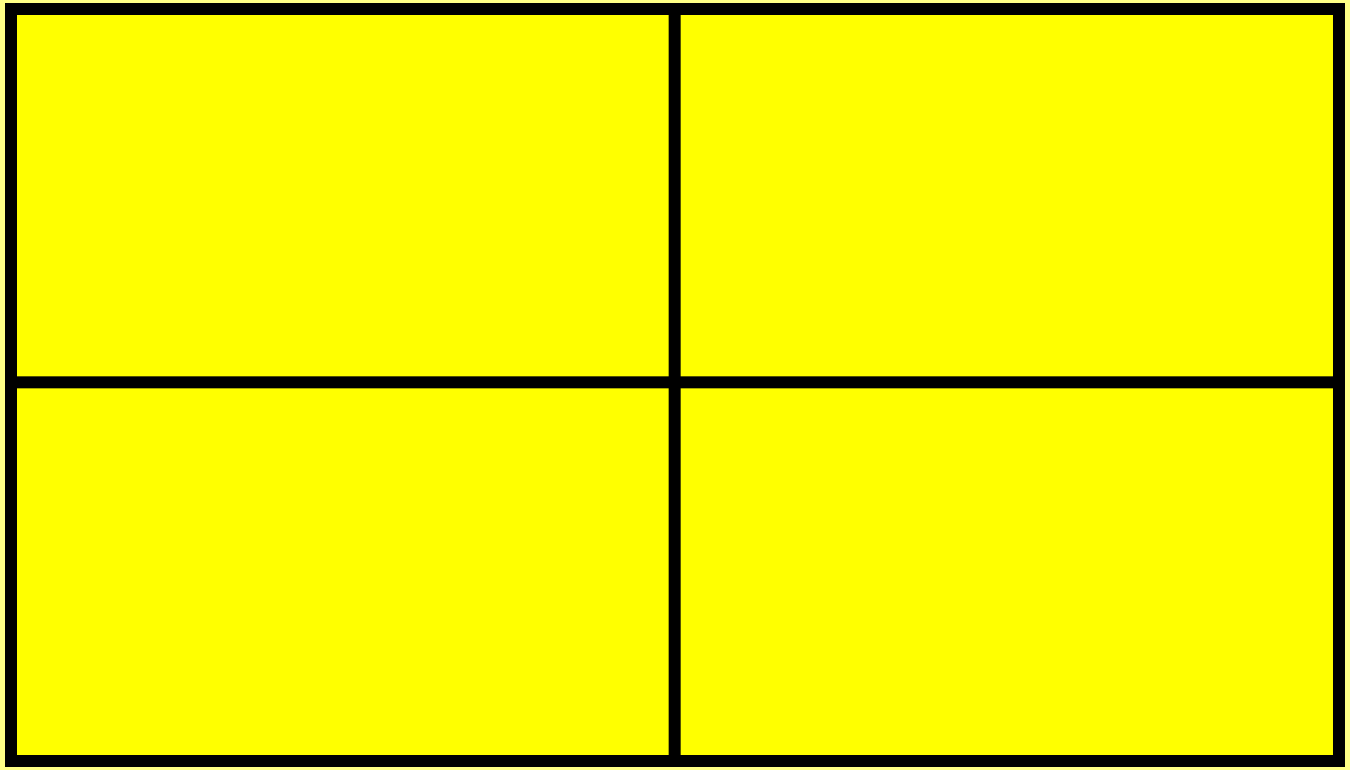

Считаем вместе

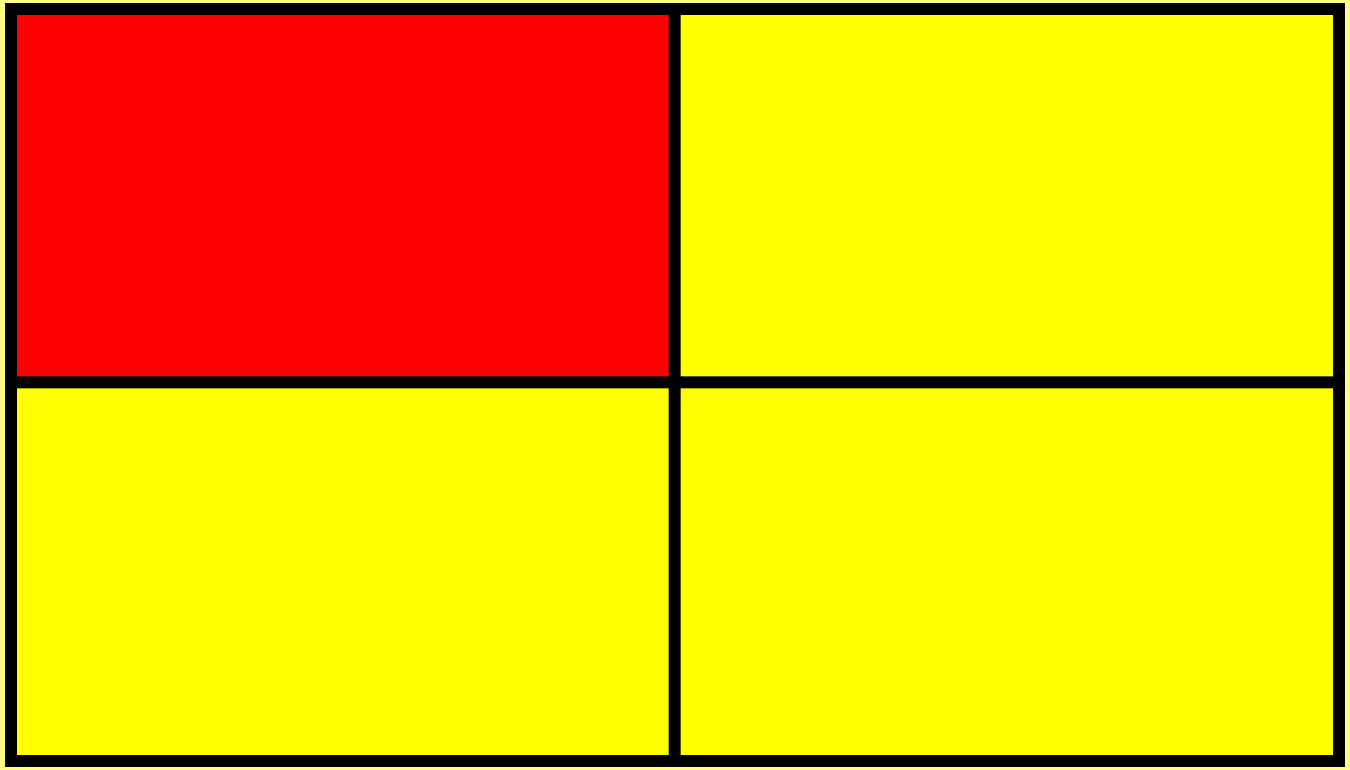

Считаем вместе

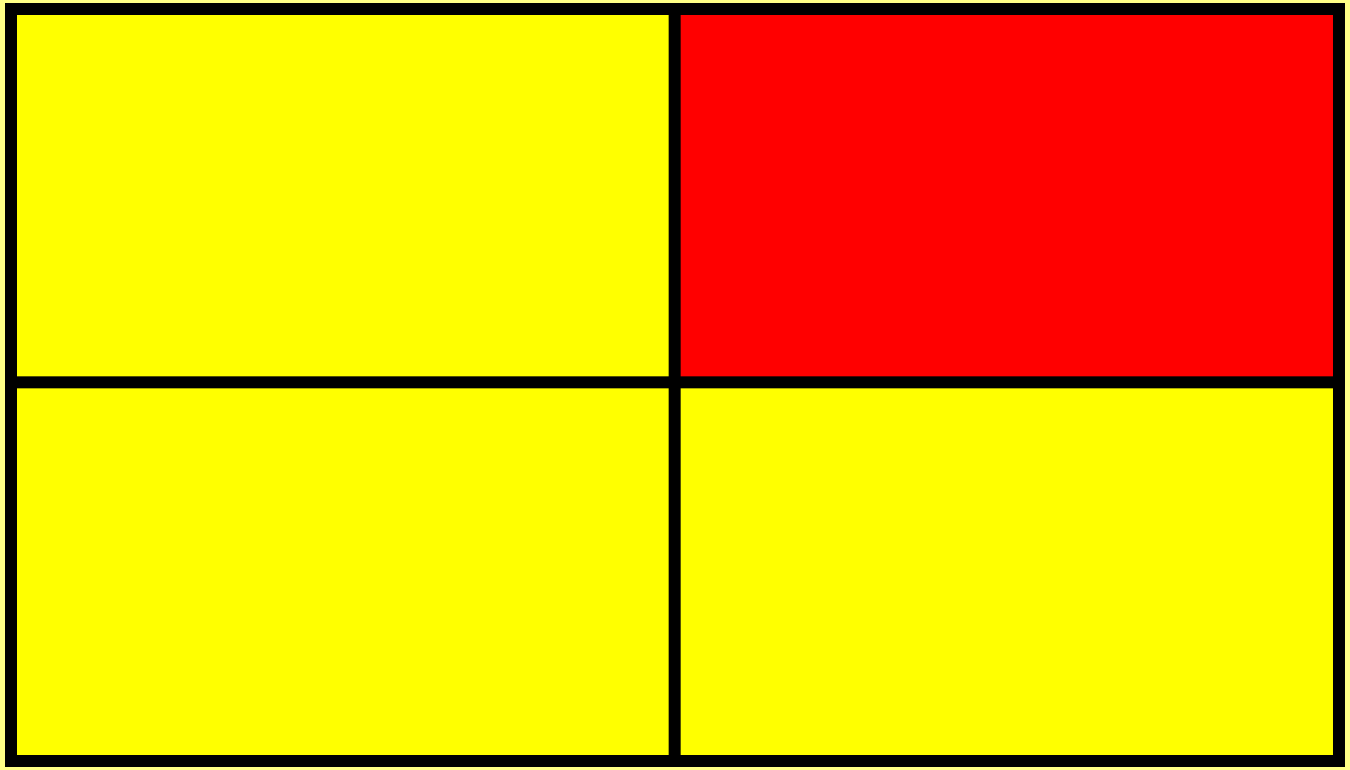

Считаем вместе

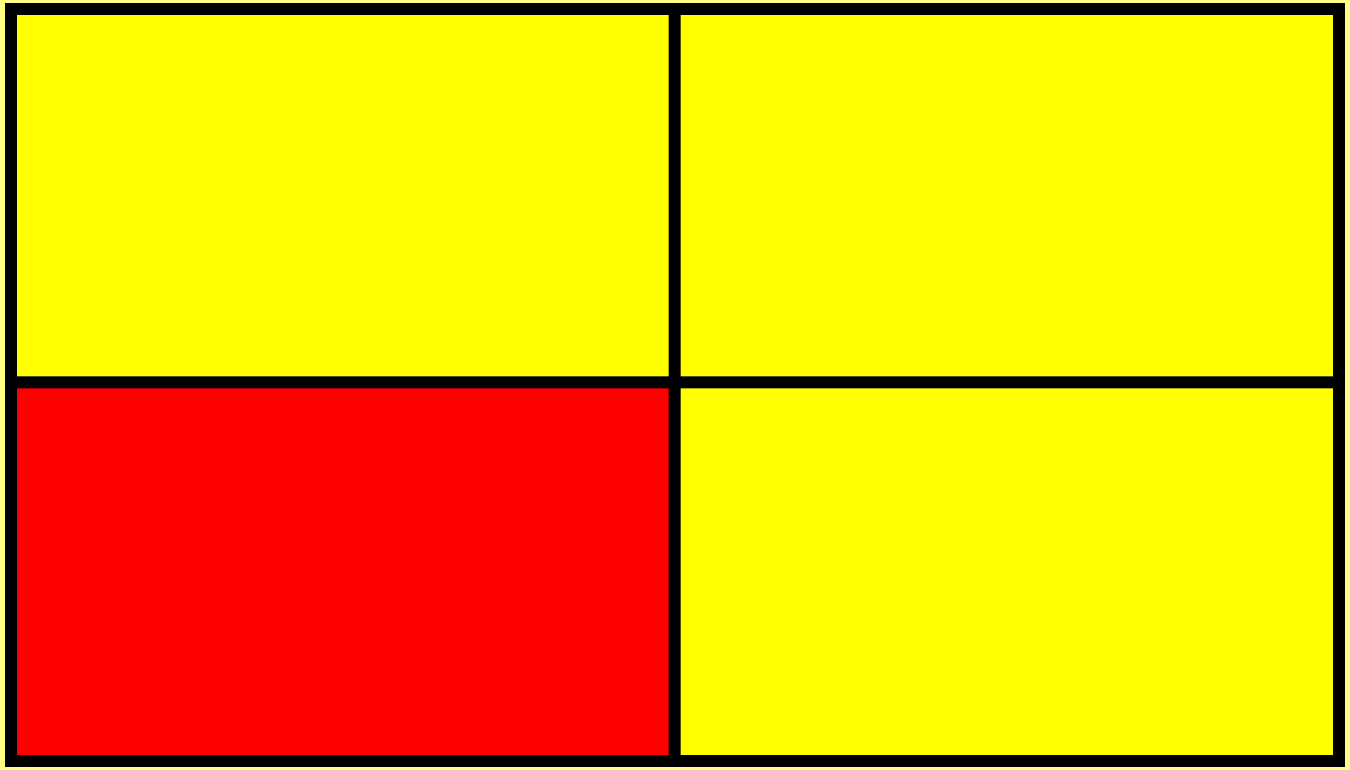

Считаем вместе

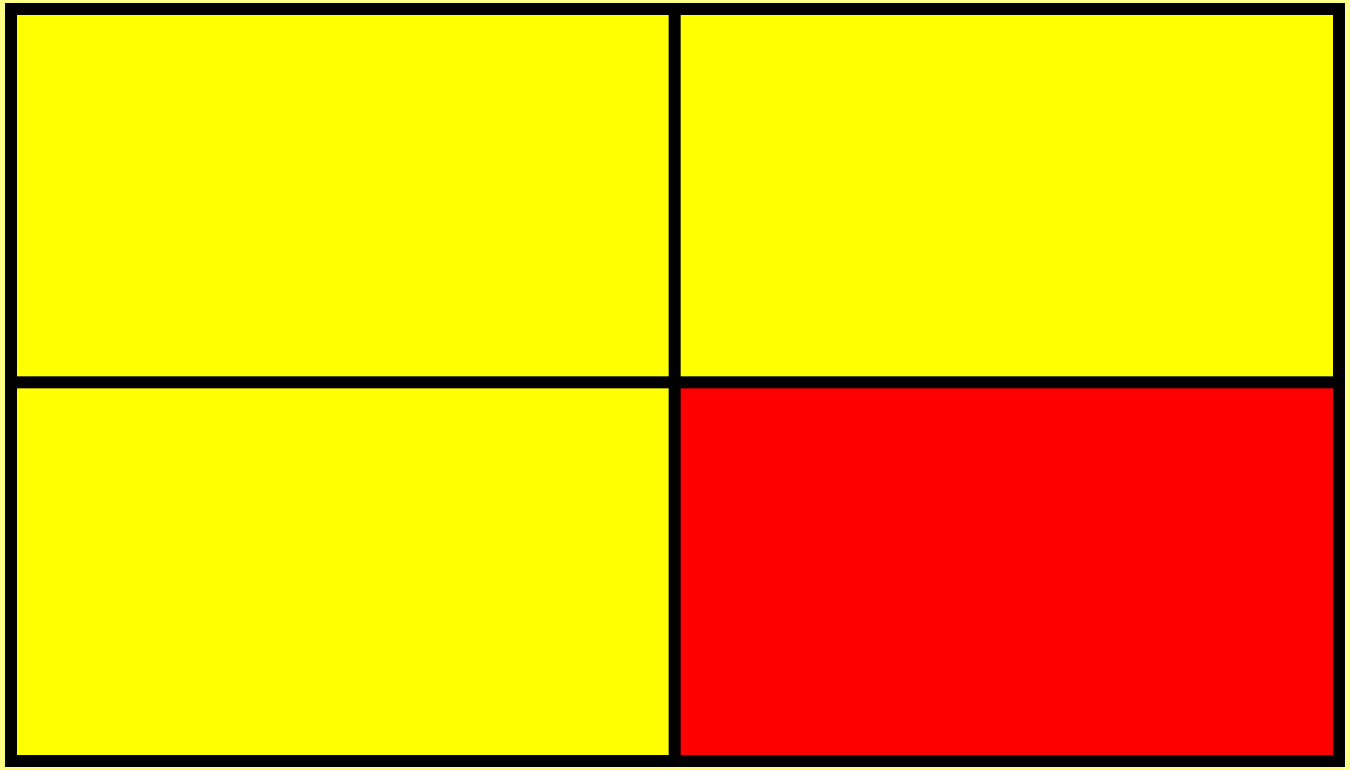

Считаем вместе

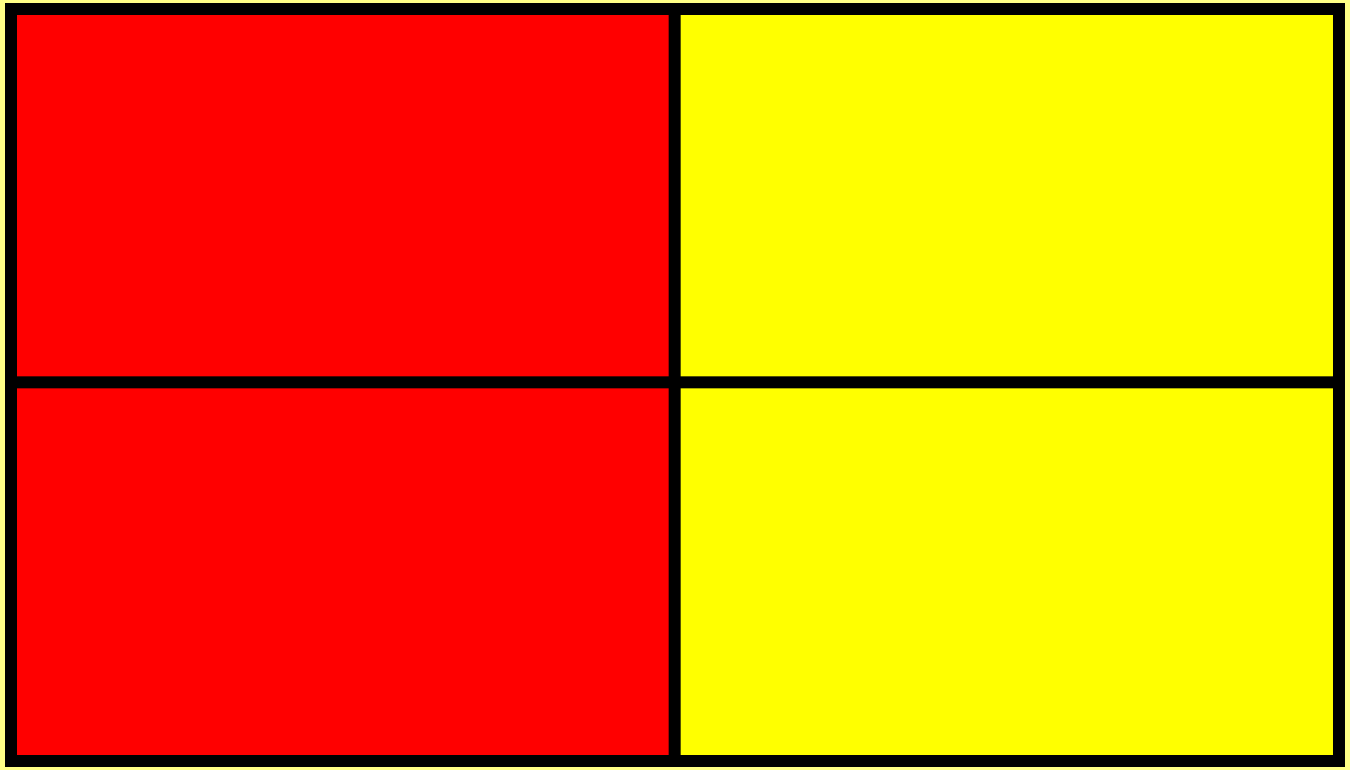

Считаем вместе

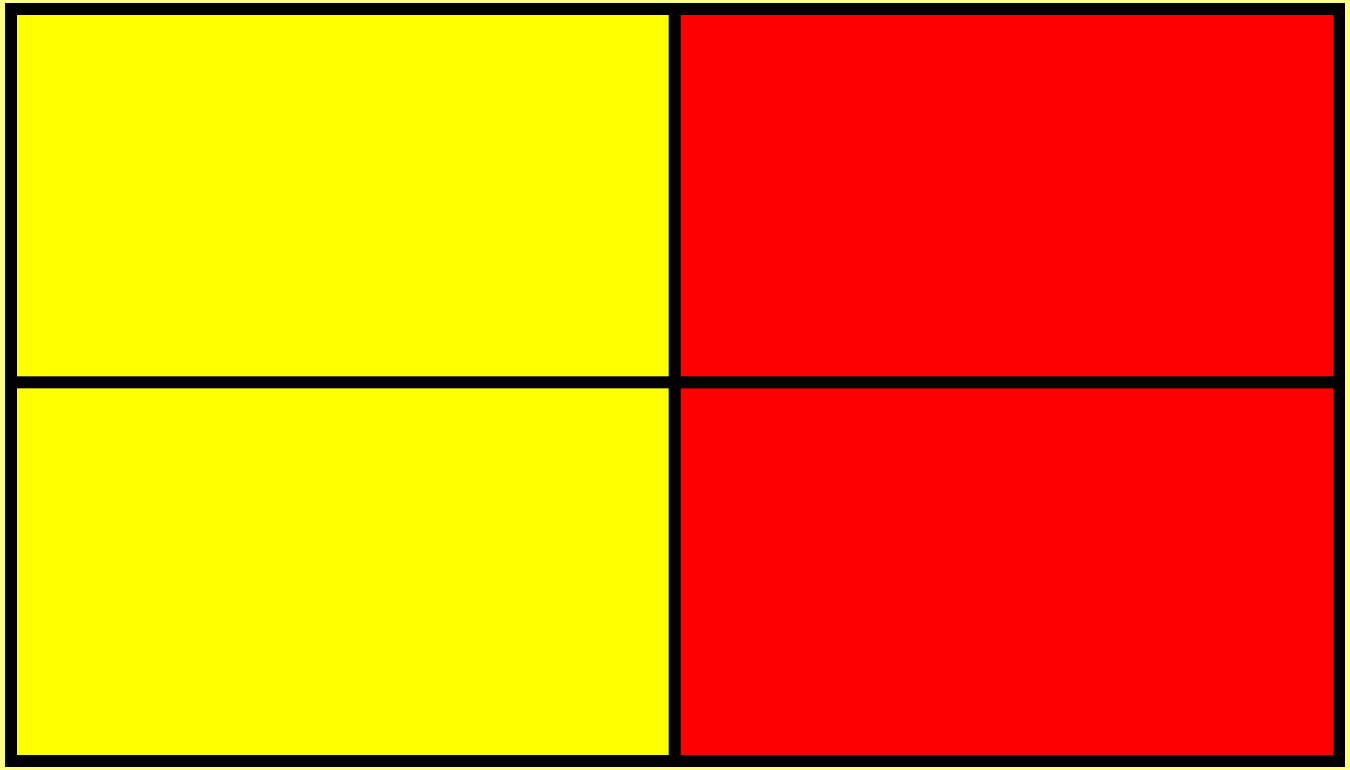

Считаем вместе

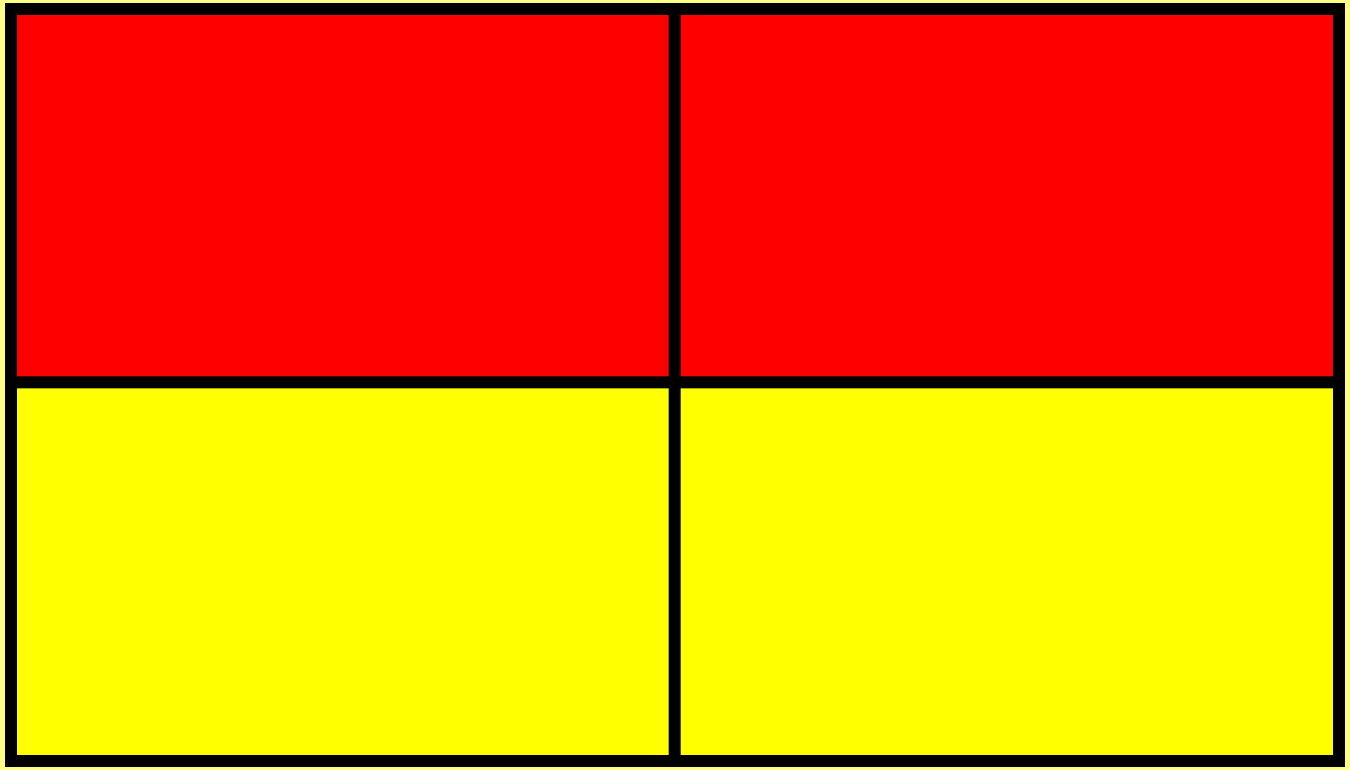

Считаем вместе

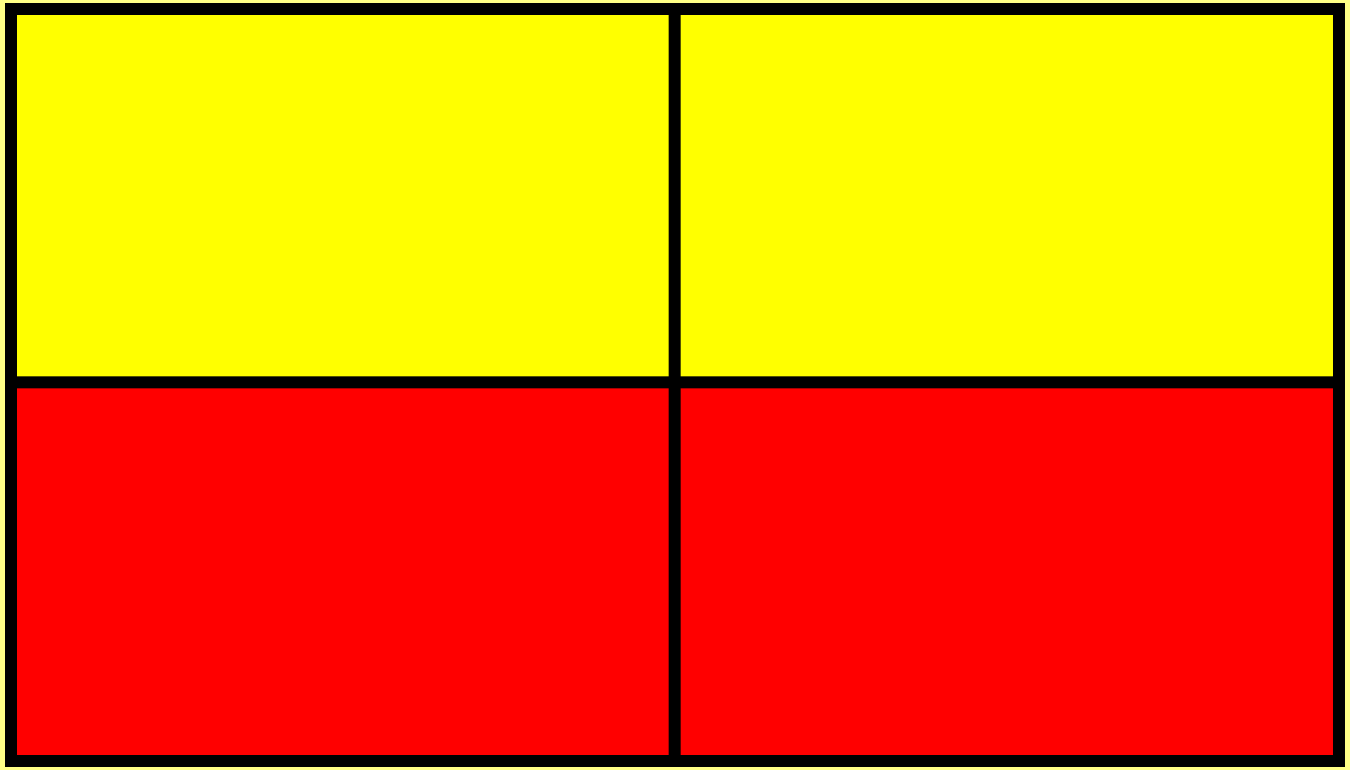

Считаем вместе

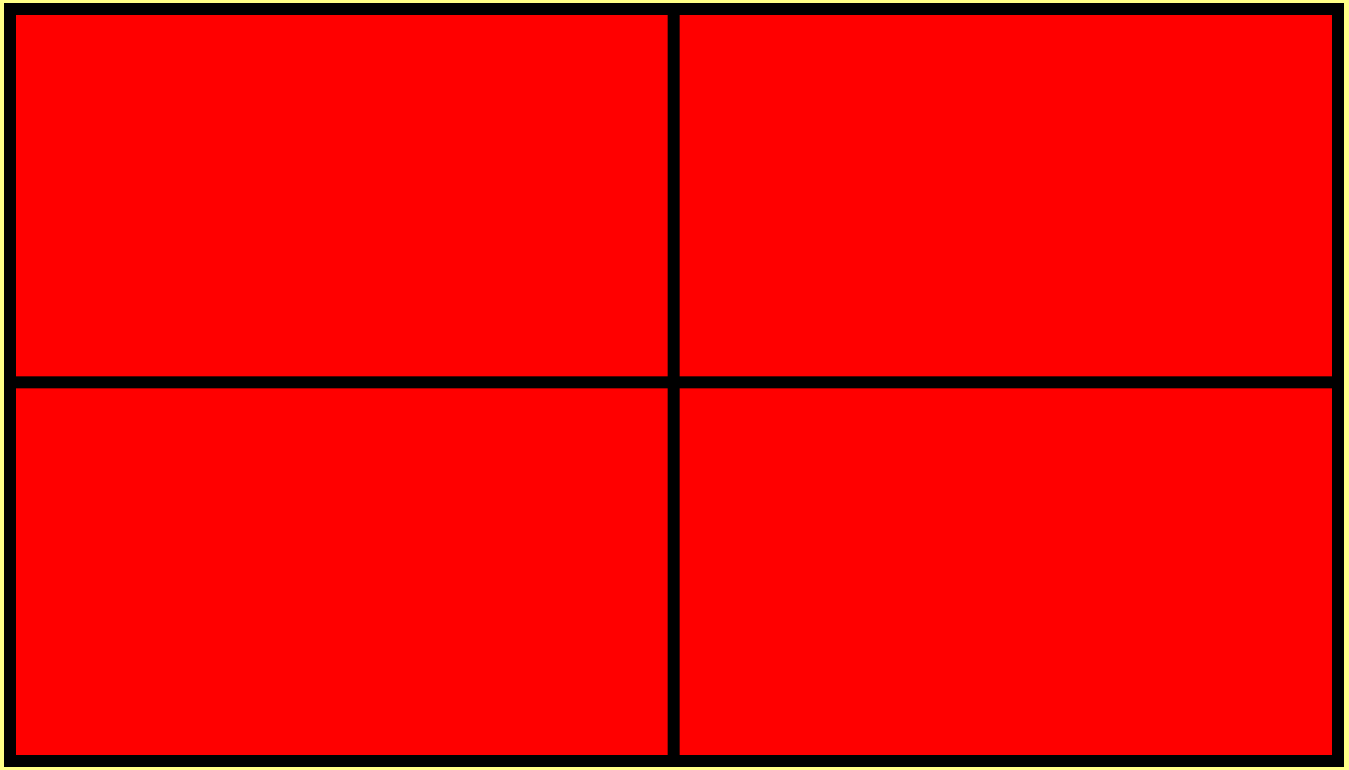

Правильно!

Всего 9 прямоугольников

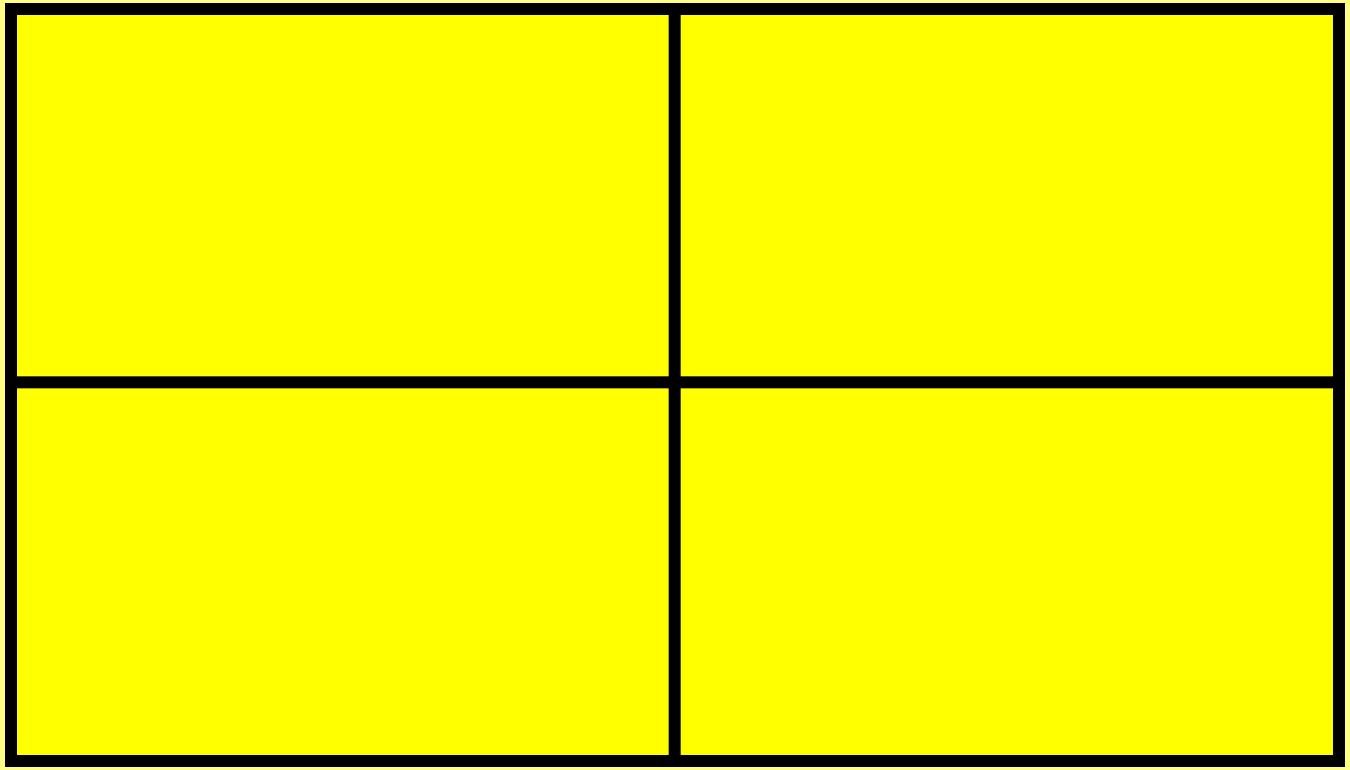

Сосчитайте, сколько здесь треугольников?

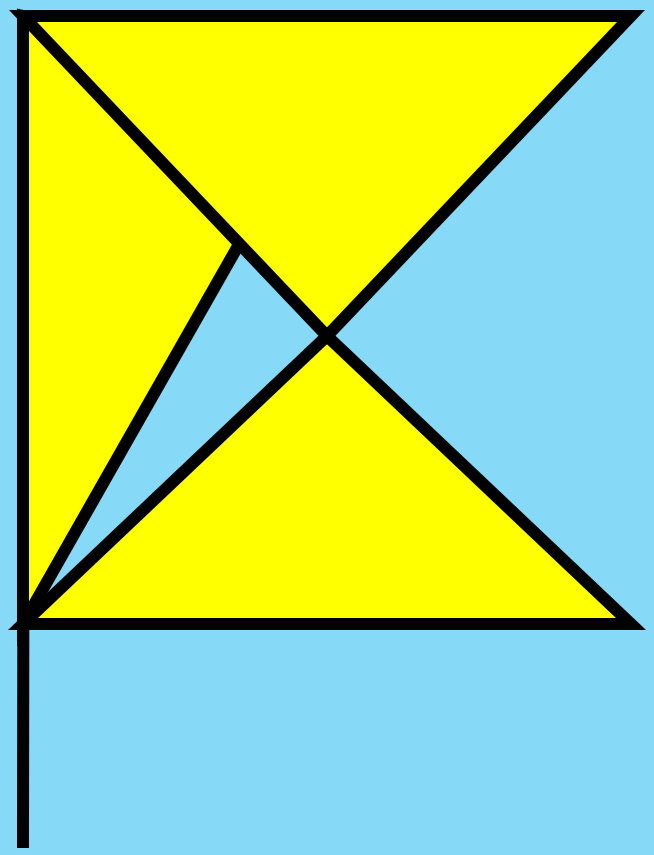

Считаем вместе

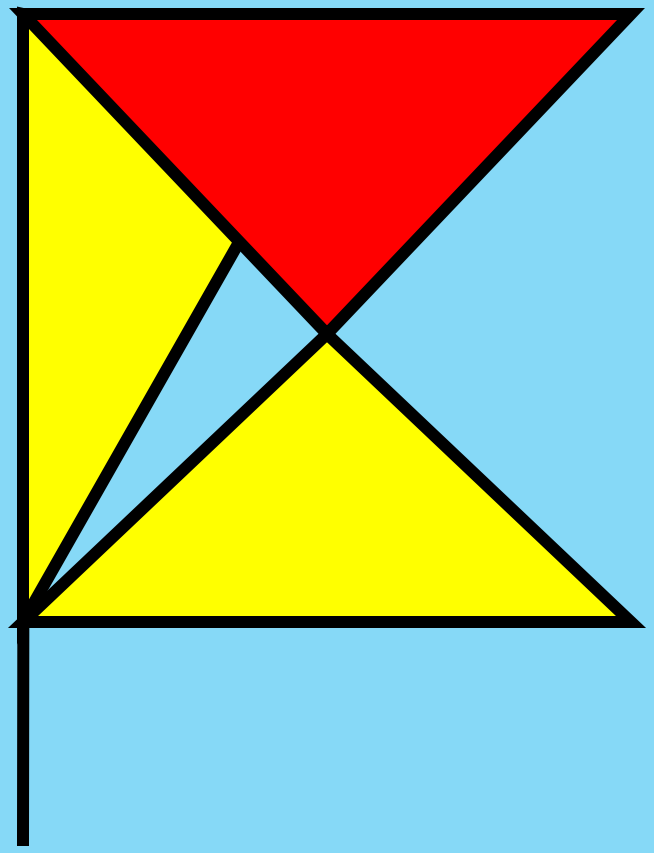

Считаем вместе

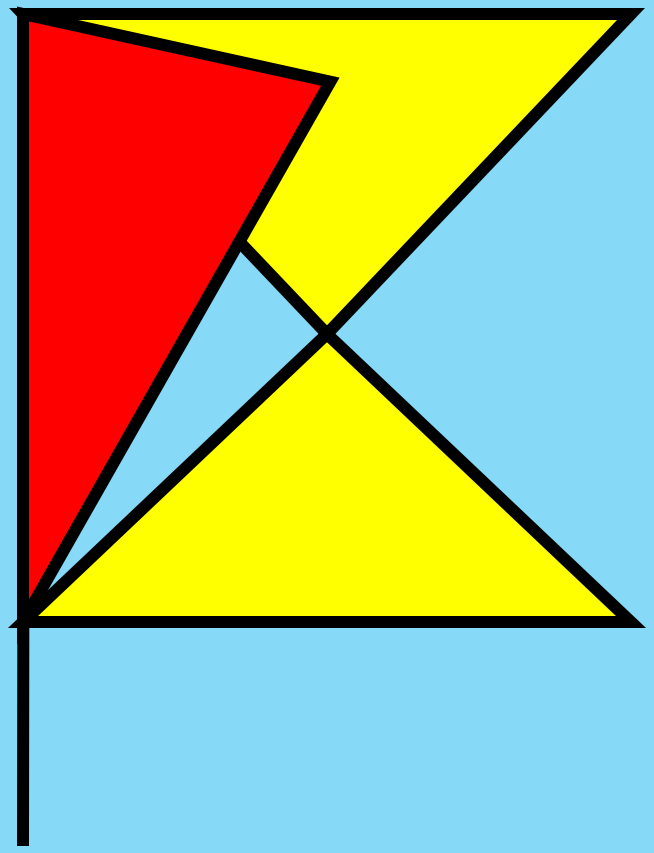

Считаем вместе

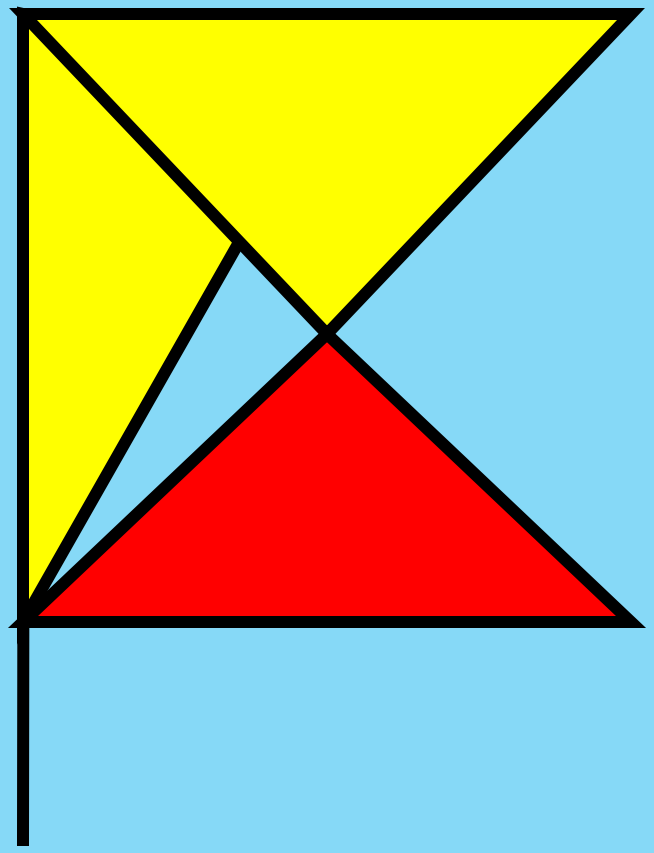

Считаем вместе

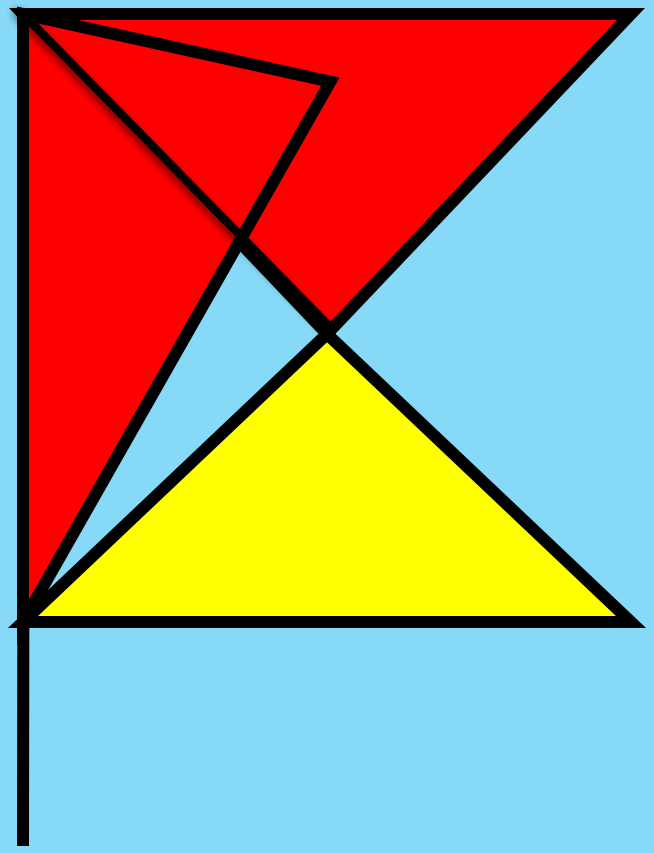

Считаем вместе

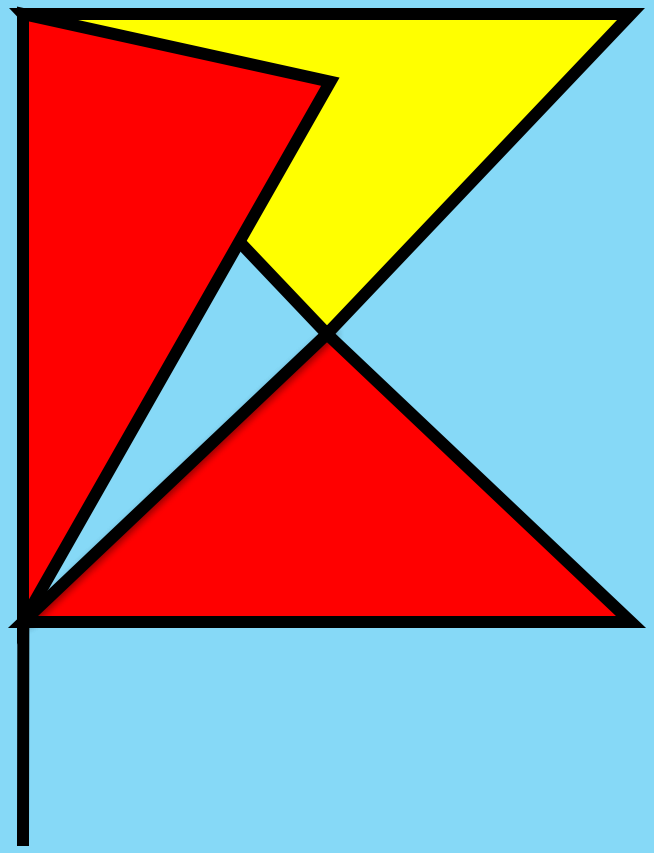

Правильно!

Всего 5 треугольников

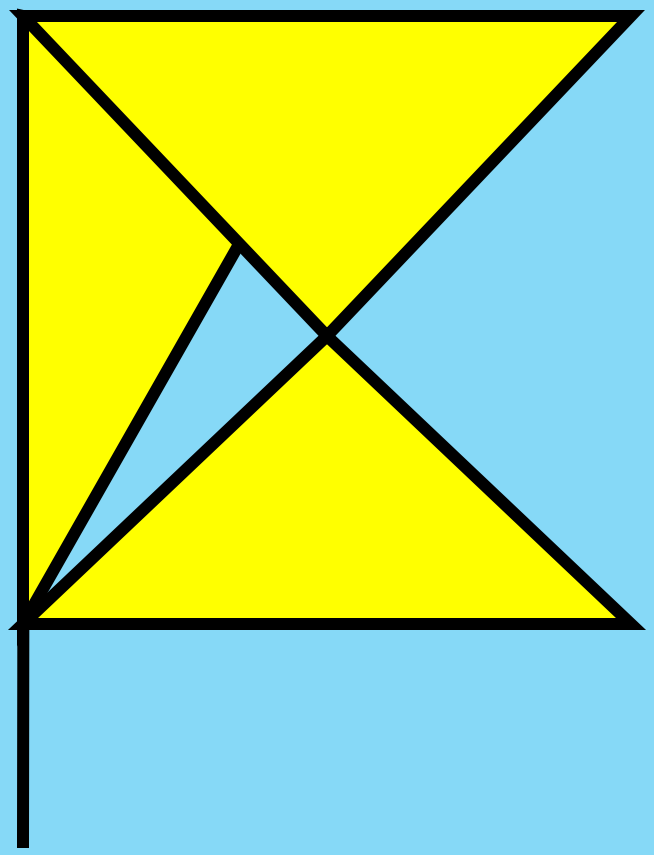

«Математику уже затем следует учить, что она ум В порядок приводит»

(М.В. Ломоносов)

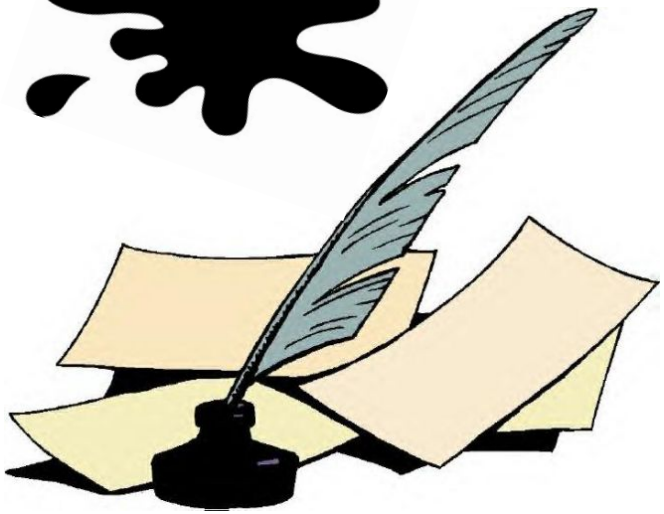

Найди на лесной полянке ежей и раскрась их карандашом.

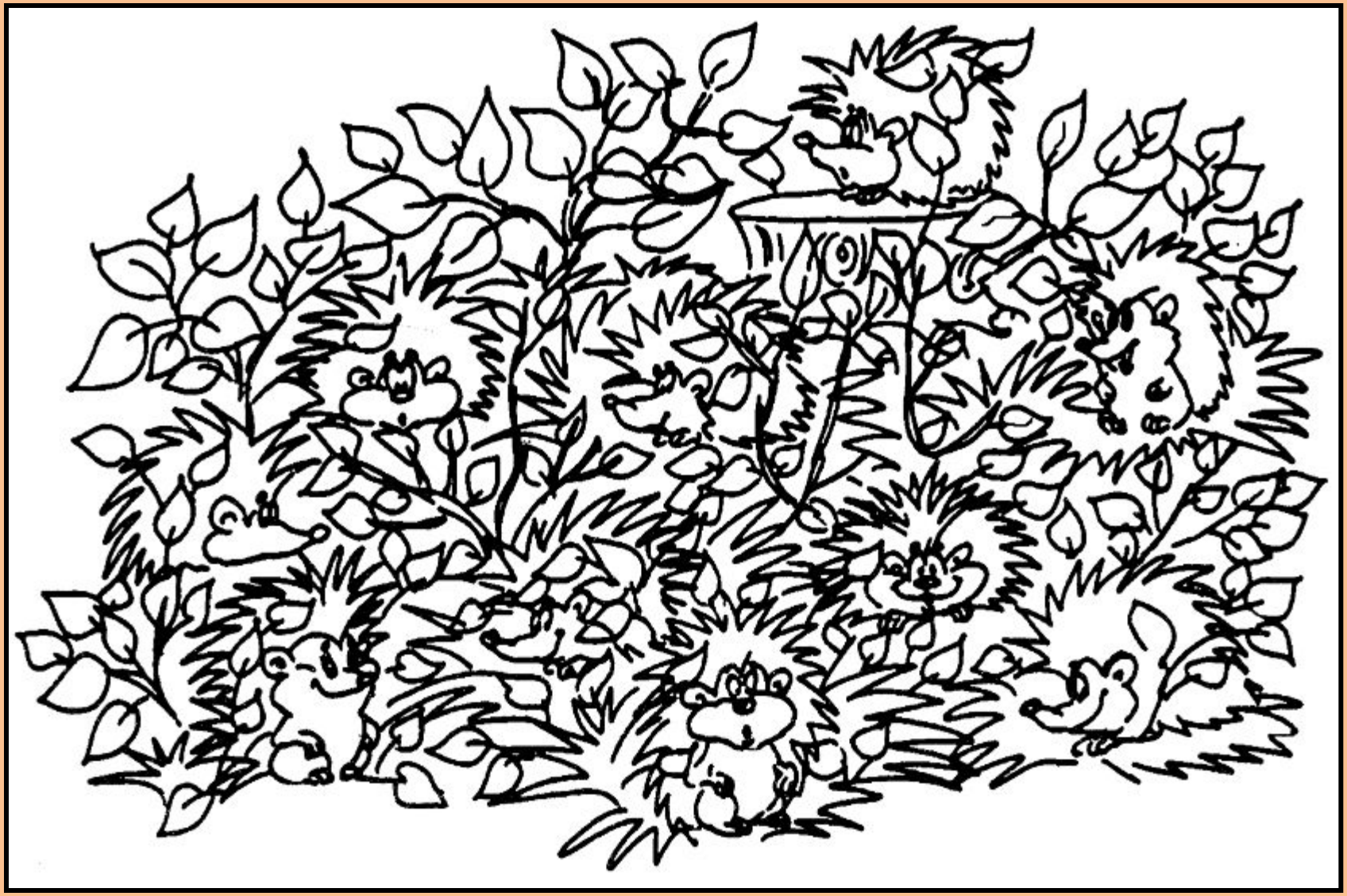

«Математику уже затем следует учить, что она ум в ПОРЯДОК приводит»

(М.В. Ломоносов)

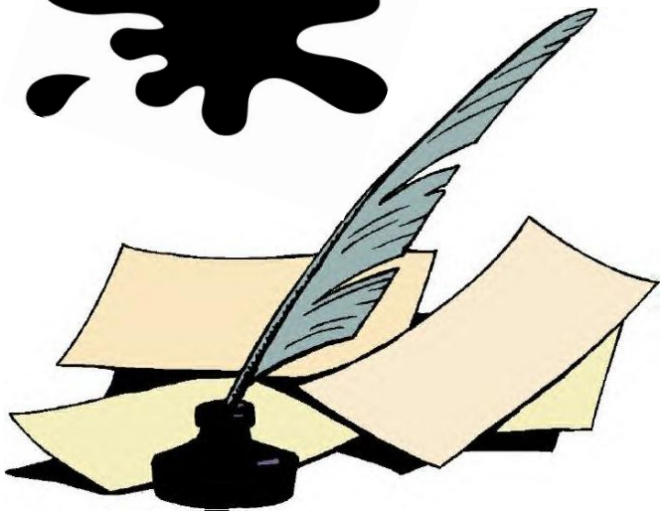

Найди нужную чашку

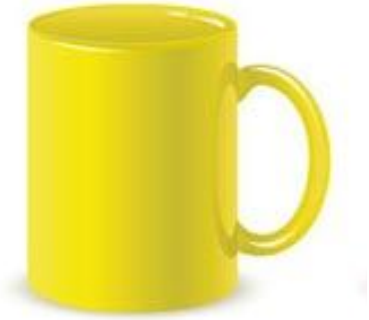

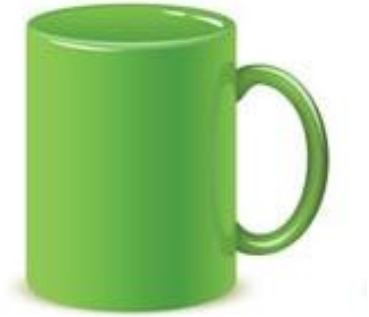

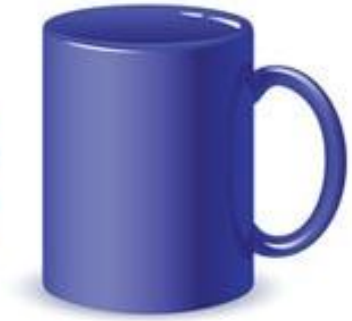

?

Чай

Молоко

Сок

Проверь себя

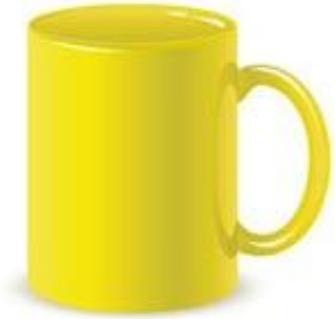

Сок

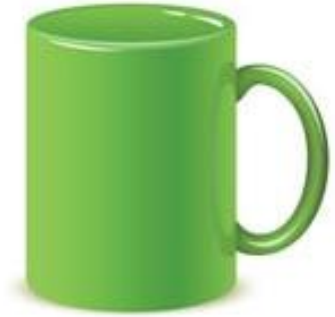

Чай

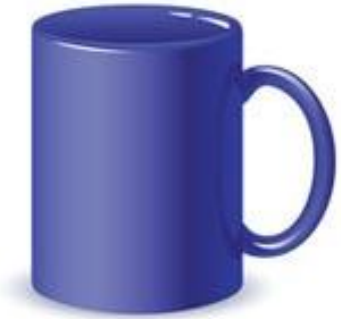

Молоко

«Математику уже затем следует учить, что она ум в порядок ПРИВОДИТ»

(М.В. [illegible]сов)

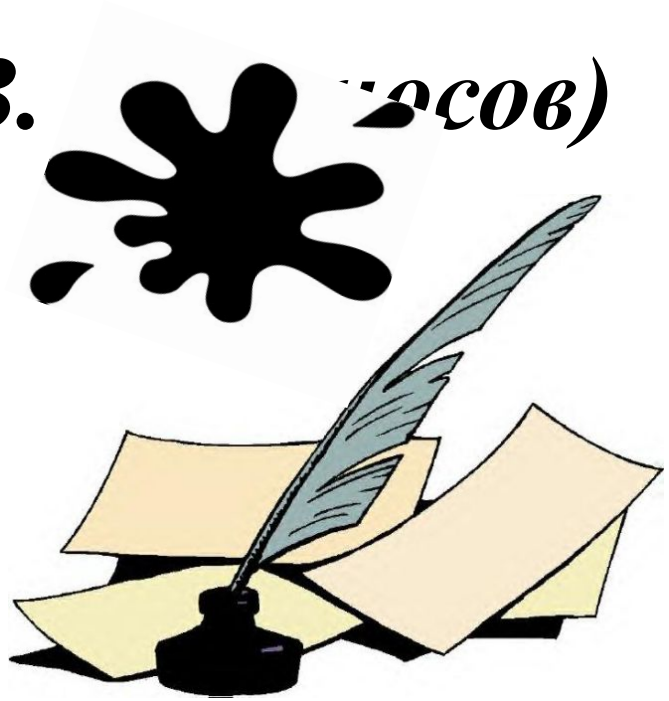

Учись рассуждать:

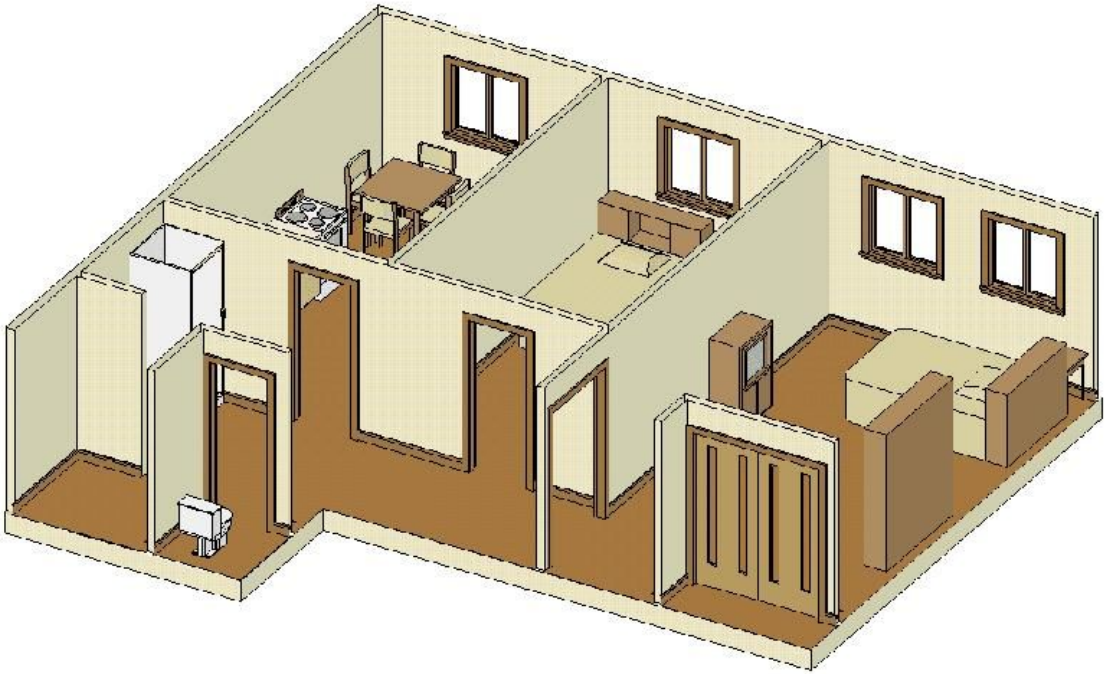

В квартире было четыре комнаты. Из одной комнаты сделали две. Сколько комнат стало в квартире?

а) ЧЕТЫРЕ

б) ШЕСТЬ

в) ПЯТЬ

г) СЕМЬ

Проверь себя:

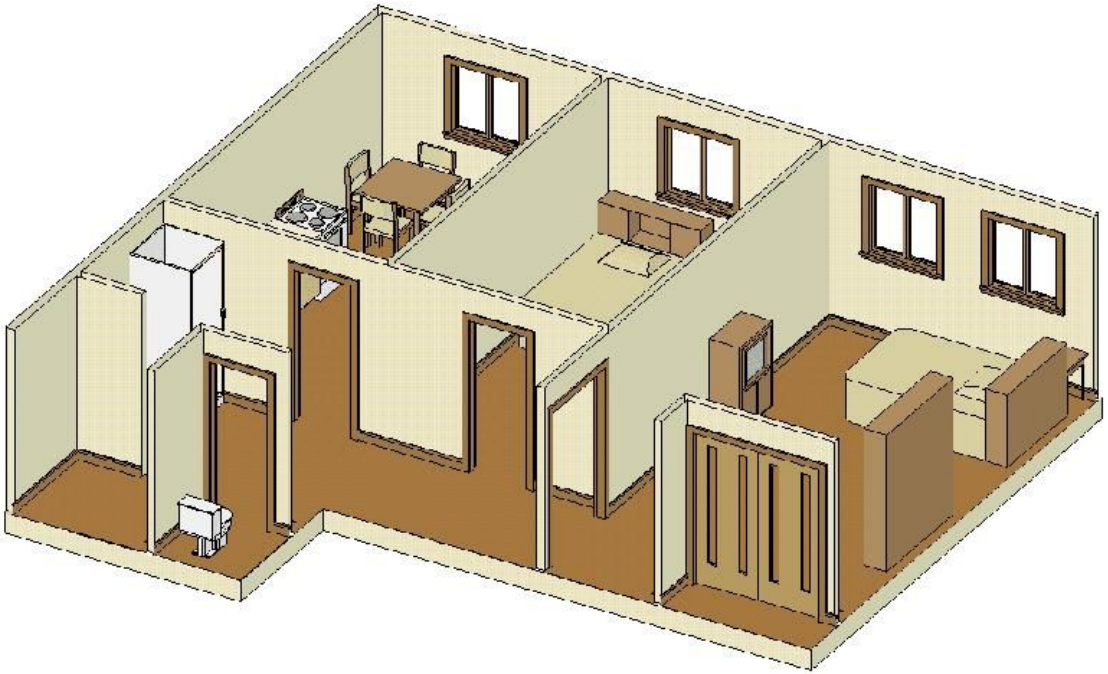

В квартире было четыре комнаты. Из одной комнаты сделали две. Сколько комнат стало в квартире?

в) ПЯТЬ

«Математику уже затем следует учить, что она ум в порядок приводит»

(М.В. ЛОМОНОСОВ)

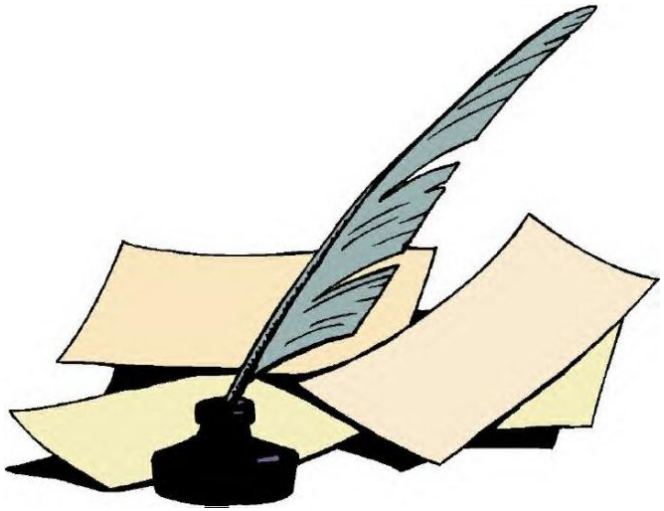

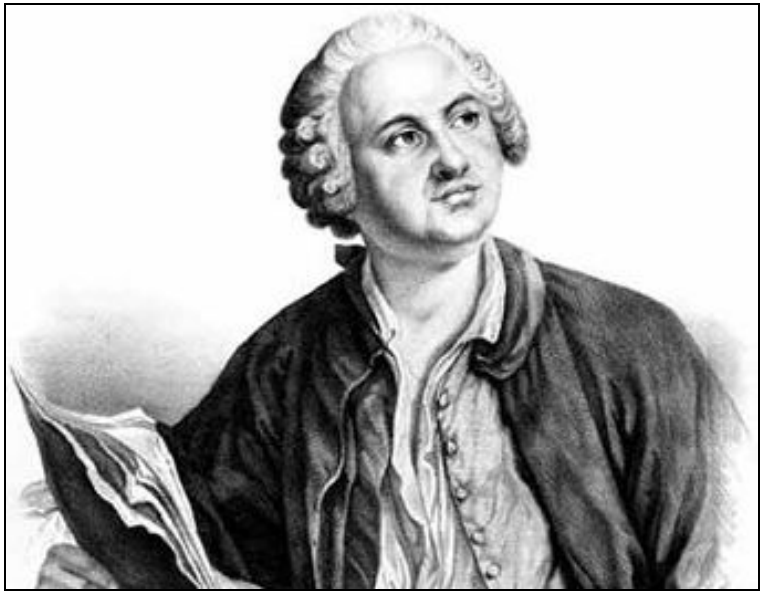

«Математику уже затем следует учить, что она ум в порядок приводит»

(М.В. Ломоносов)

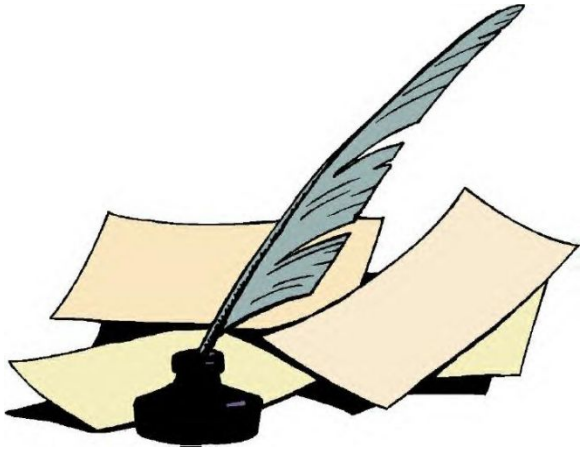

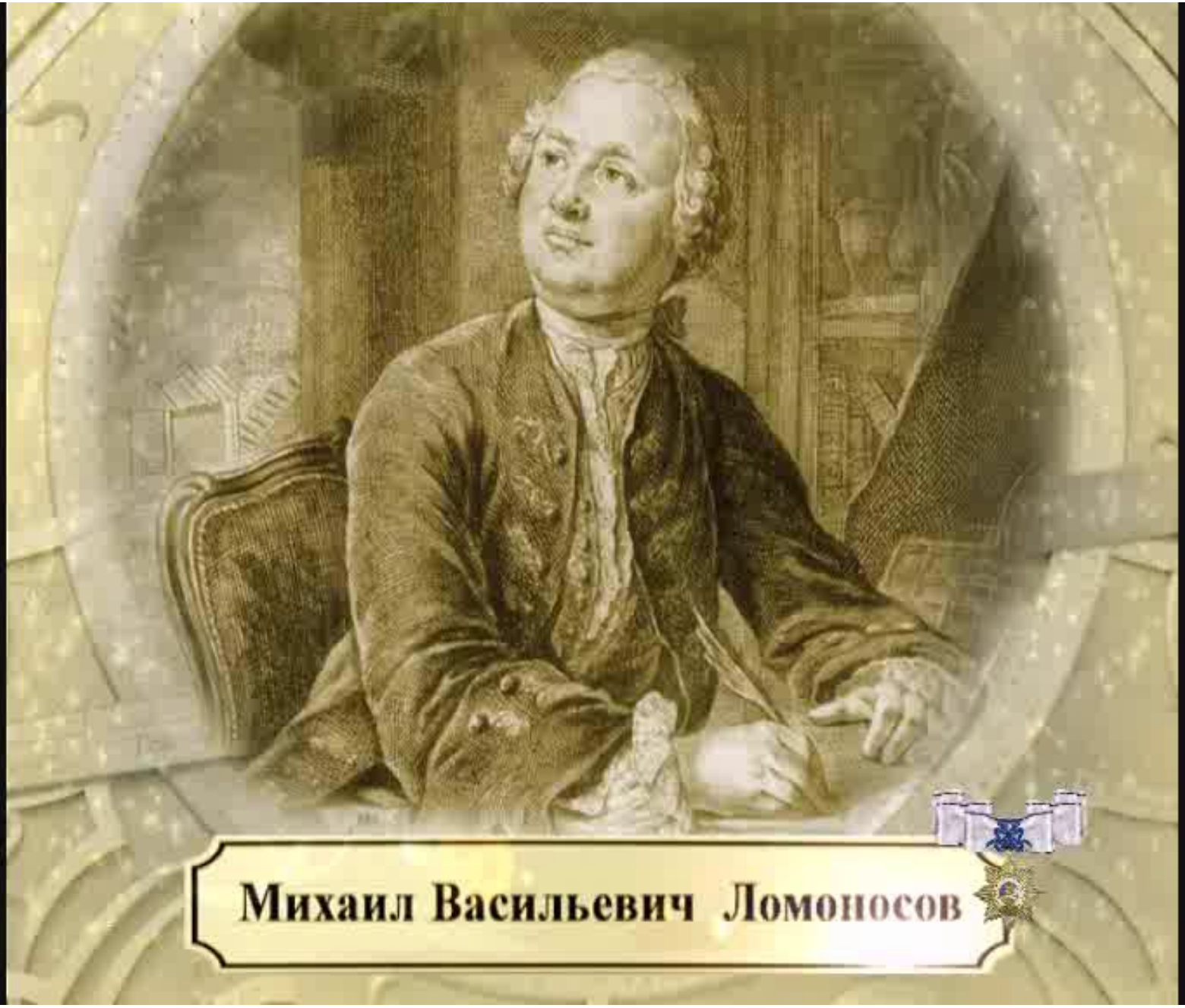
Михаил Васильевич Ломоносов

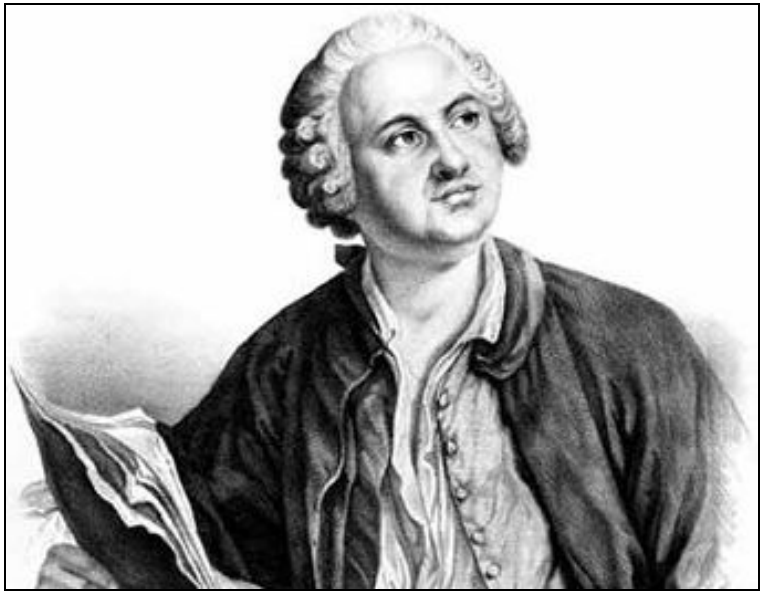

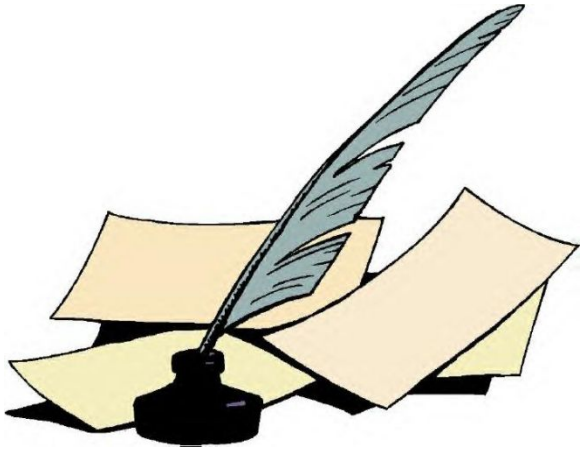

«Математику уже затем следует учить, что она ум в порядок приводит»

(М.В. Ломоносов)