Пермский край

Знатоки Правил дорожного движения

Знатоки Правил дорожного движения

вопрос 1

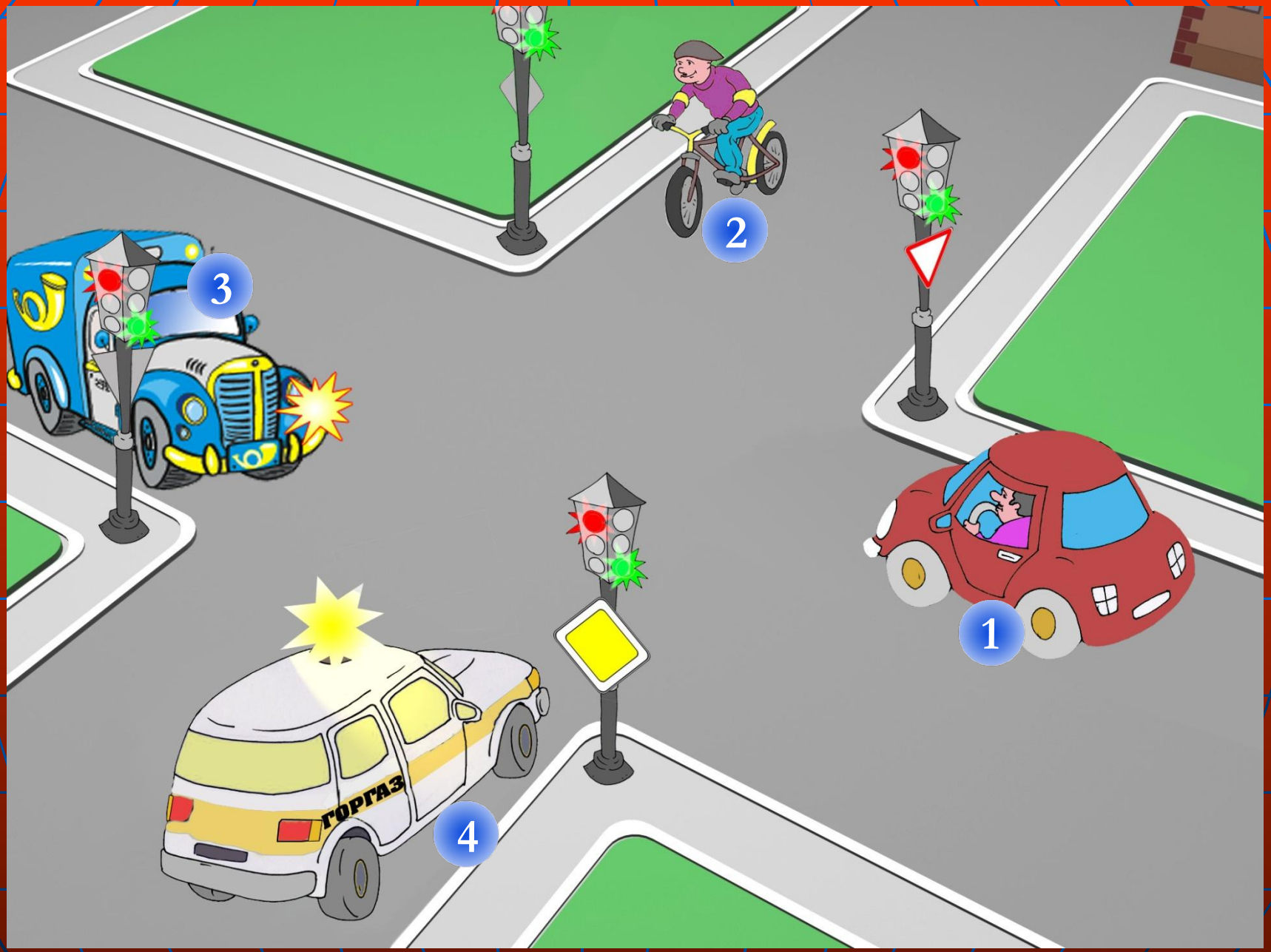

Картинку вы увидите на 25 секунд

Определите очередность проезда перекрестка

25

0

Пермский край

Знатоки Правил дорожного движения

вопрос 2

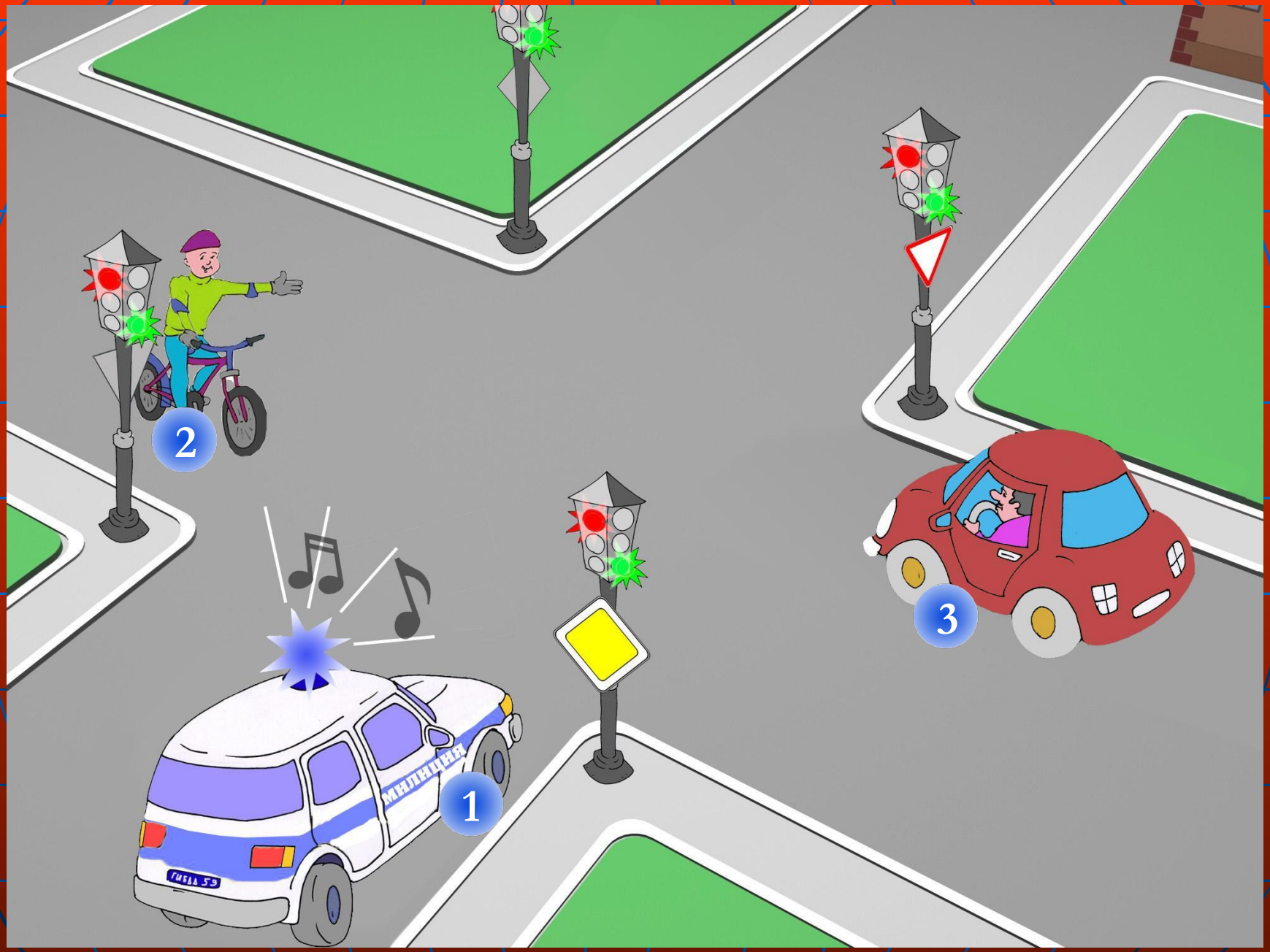

Картинку вы увидите на 25 секунд

Кто и в каком порядке может проехать перекрёсток?

25

0

Знатоки Правил дорожного движения

вопрос 3

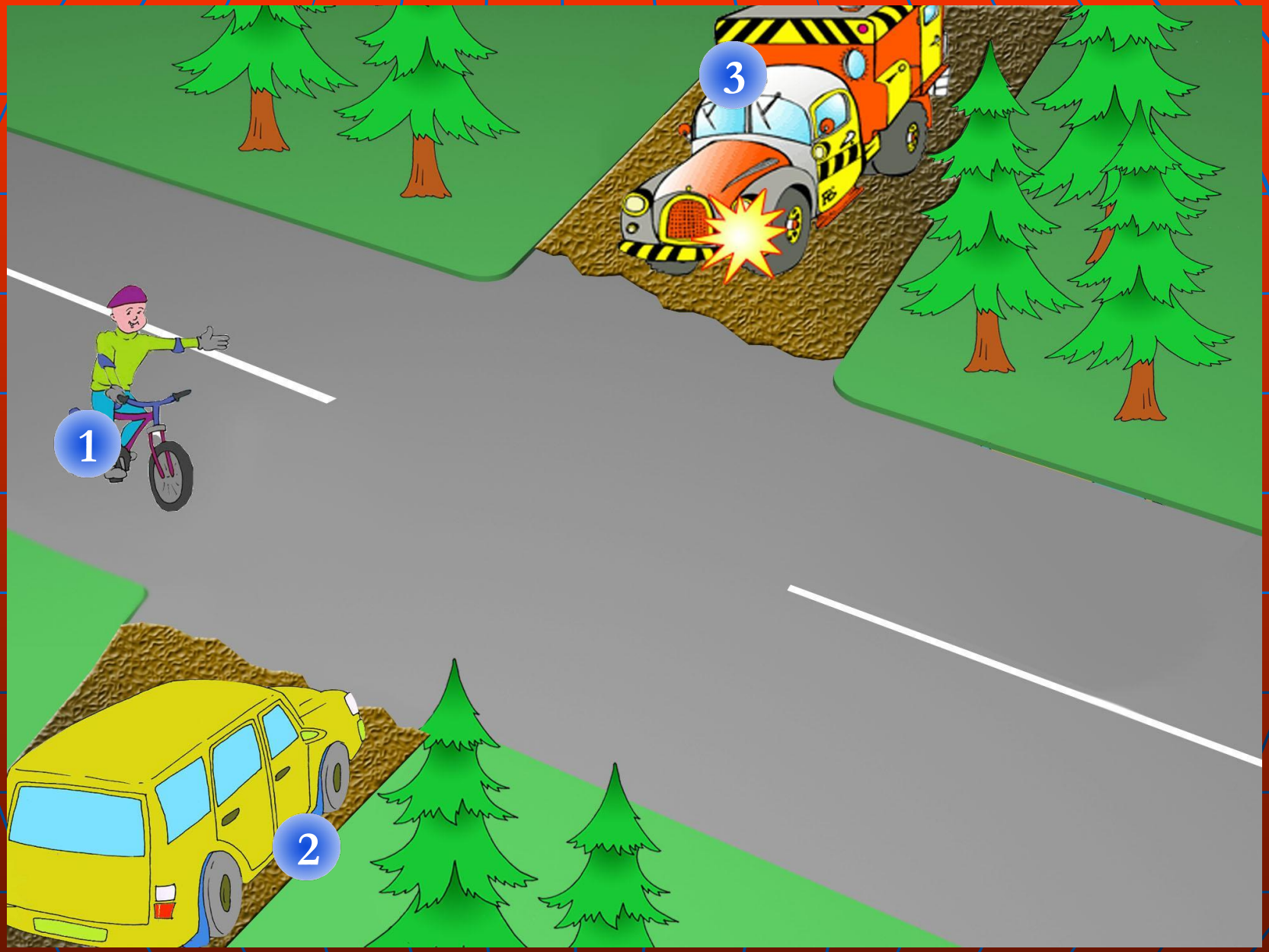

Картинку вы увидите на 25 секунд

Определите очередность проезда перекрестка

25

0

Знатоки Правил дорожного движения

вопрос 4

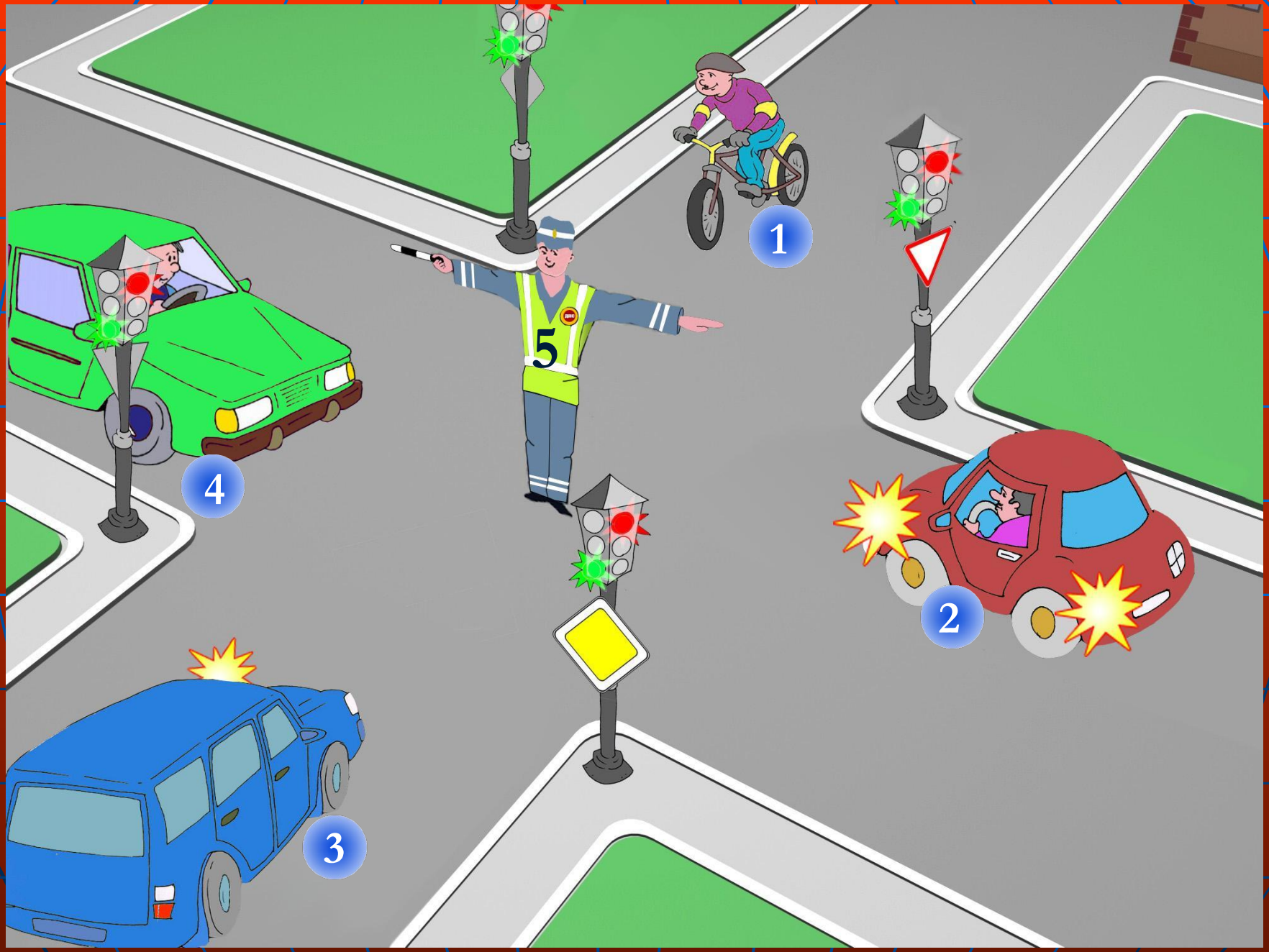

Картинку вы увидите на 25 секунд

Кто и в каком порядке может проехать перекрёсток?

25

0

Знатоки Правил дорожного движения

вопрос 5

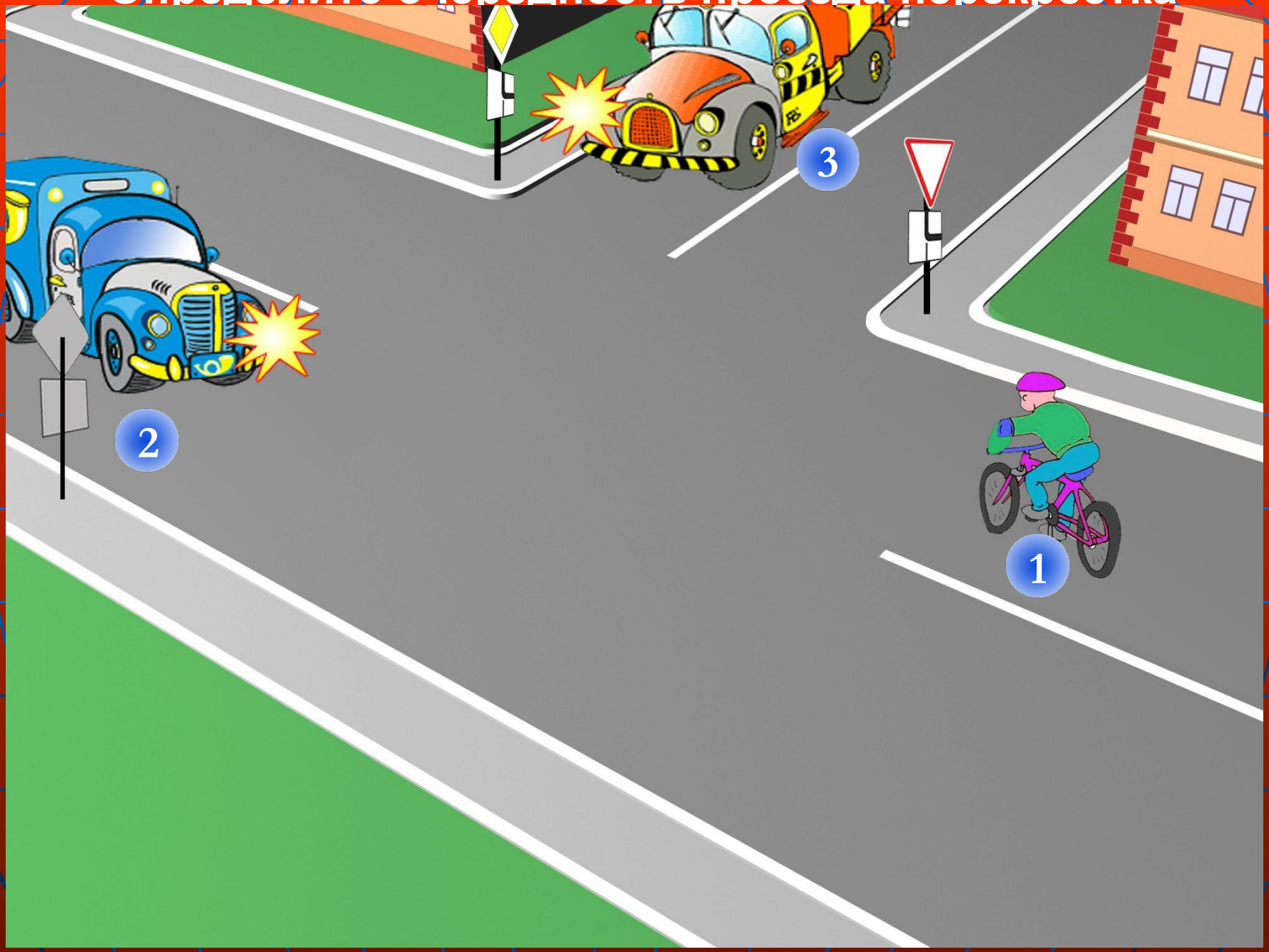

Картинку вы увидите на 25 секунд

Определите очередность проезда перекрестка

25

0

Знатоки Правил дорожного движения

вопрос 6

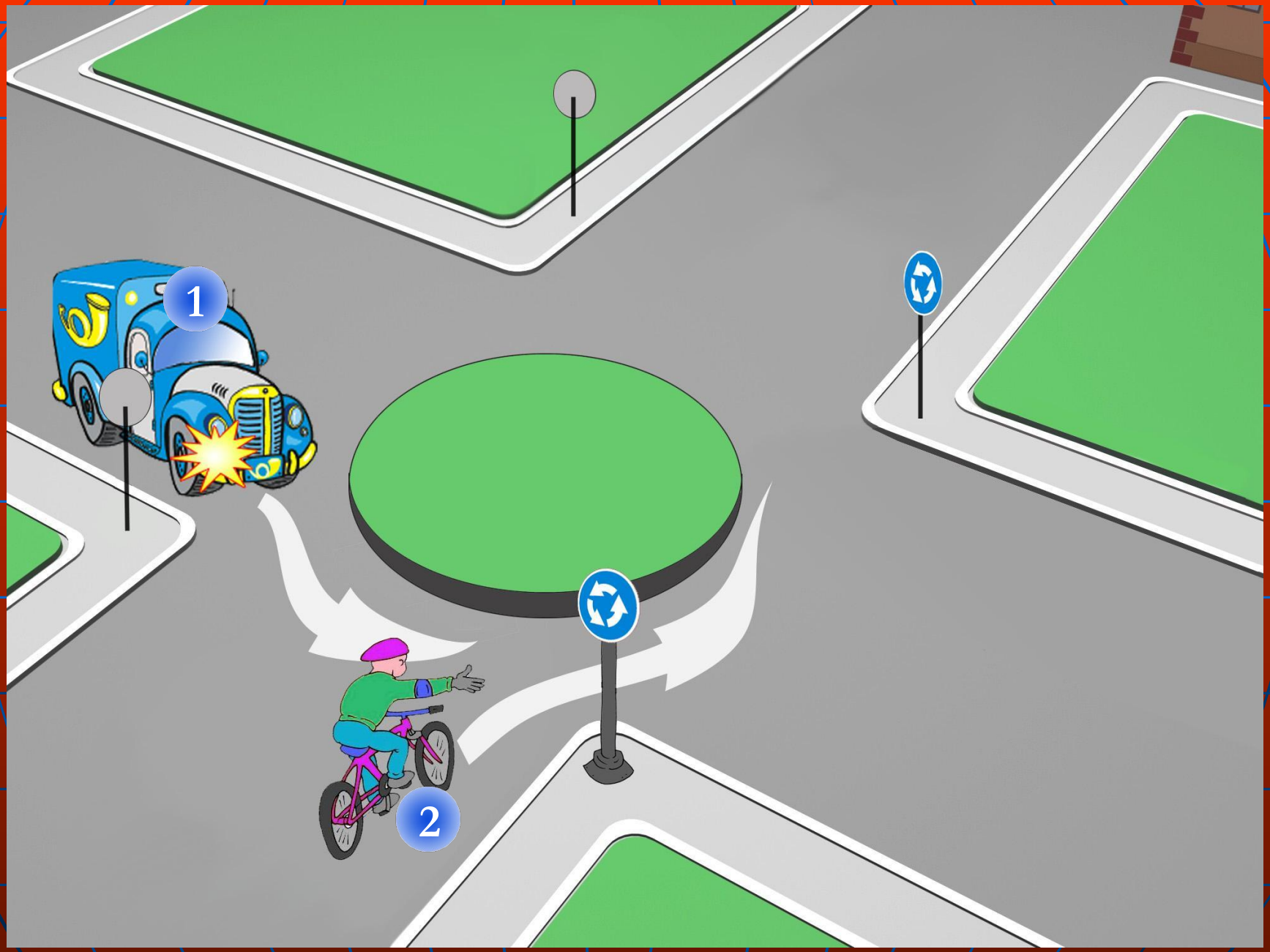

Картинку вы увидите на 25 секунд

Определите очередность проезда перекрестка

25

0

Знатоки Правил дорожного движения

вопрос 7

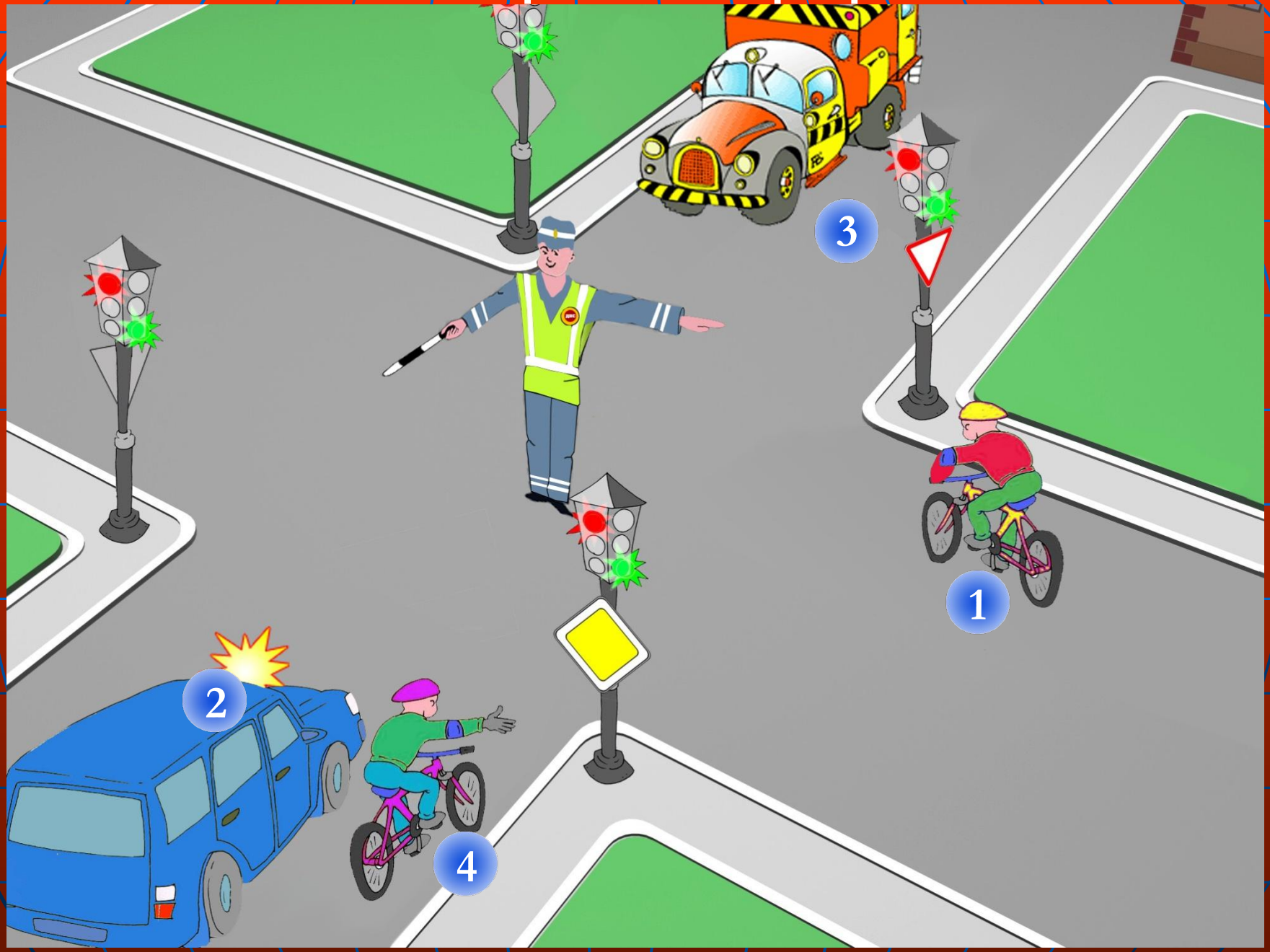

Картинку вы увидите на 25 секунд

Кто может проехать перекрёсток?

25

0

Знатоки Правил дорожного движения

вопрос 8

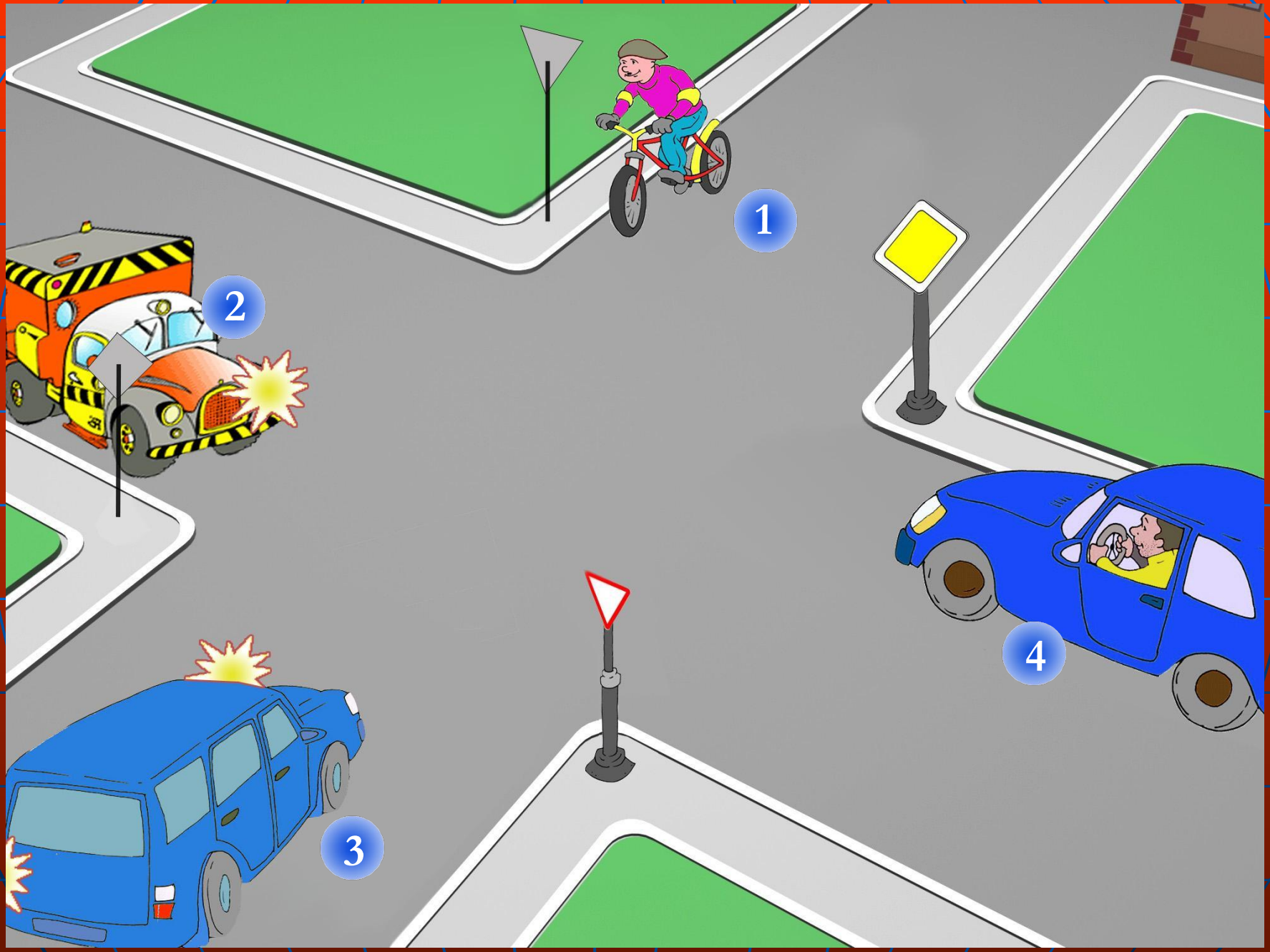

Картинку вы увидите на 25 секунд

Определите порядок проезда перекрестка

25

0

Знатоки Правил дорожного движения

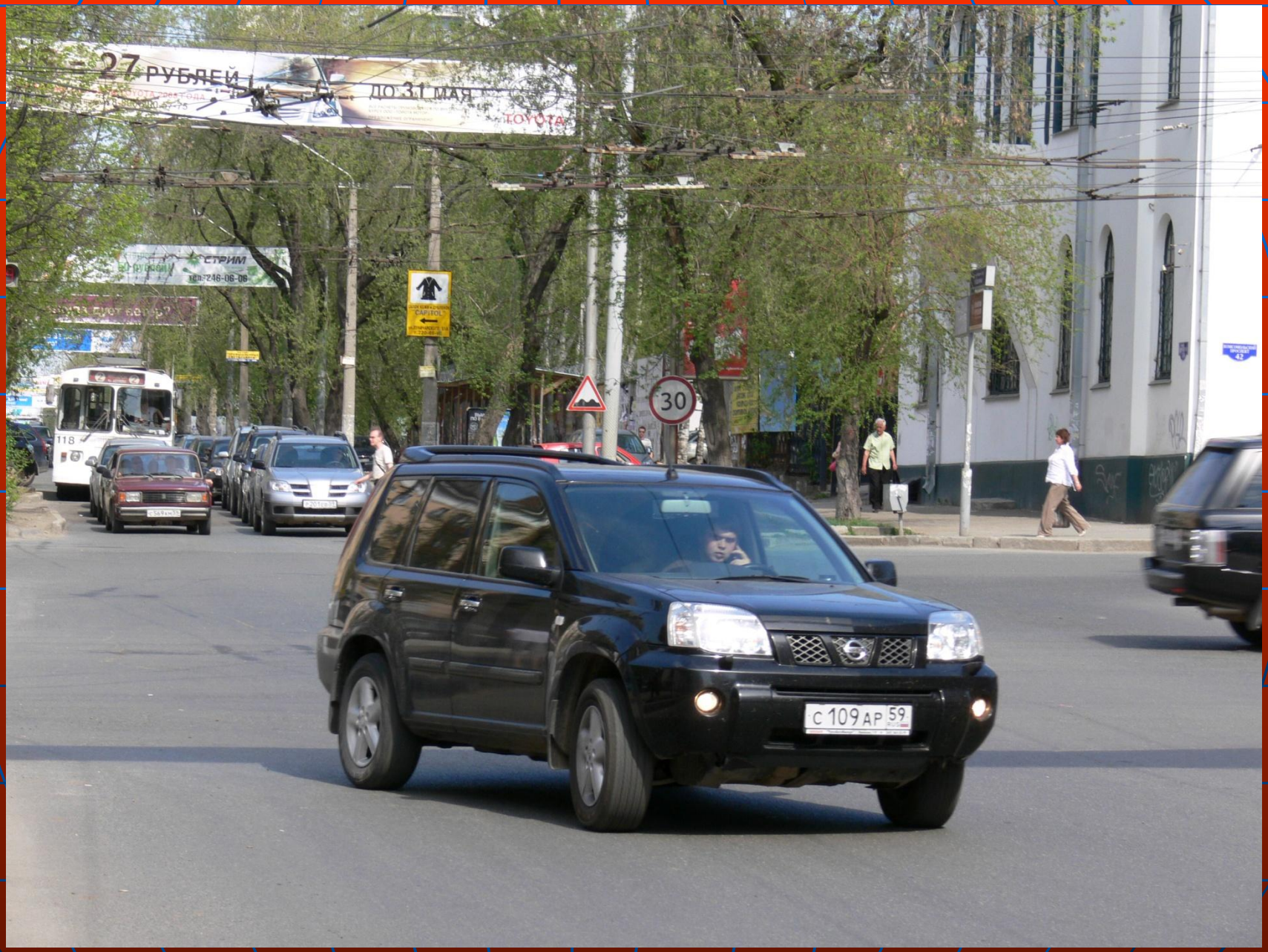

вопрос 9

Фотографию вы увидите на 20 секунд

Блоки вы увидите на 10 секунд

ВНИМАТЕЛЬНО ПОСМОТРИТЕ НА ФОТОГРАФИЮ

20

0

Выпишите 2 лишних фрагмента

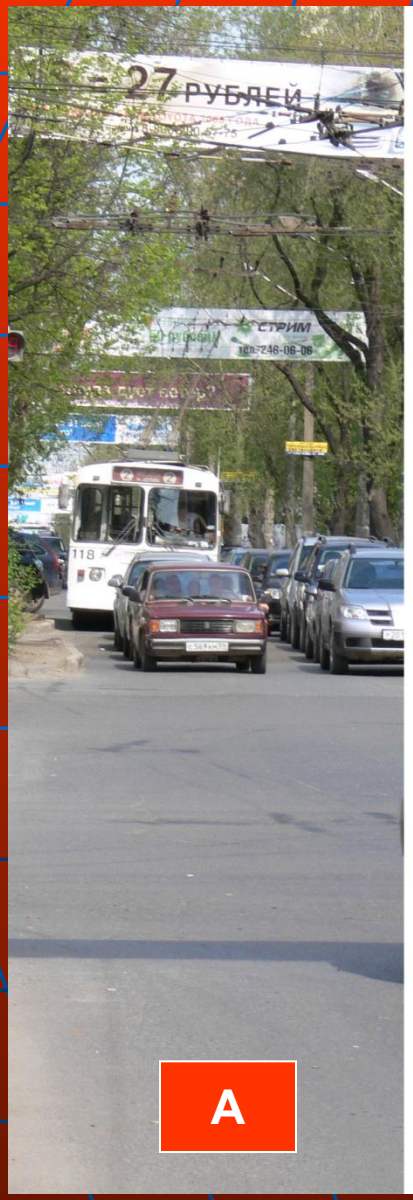

А

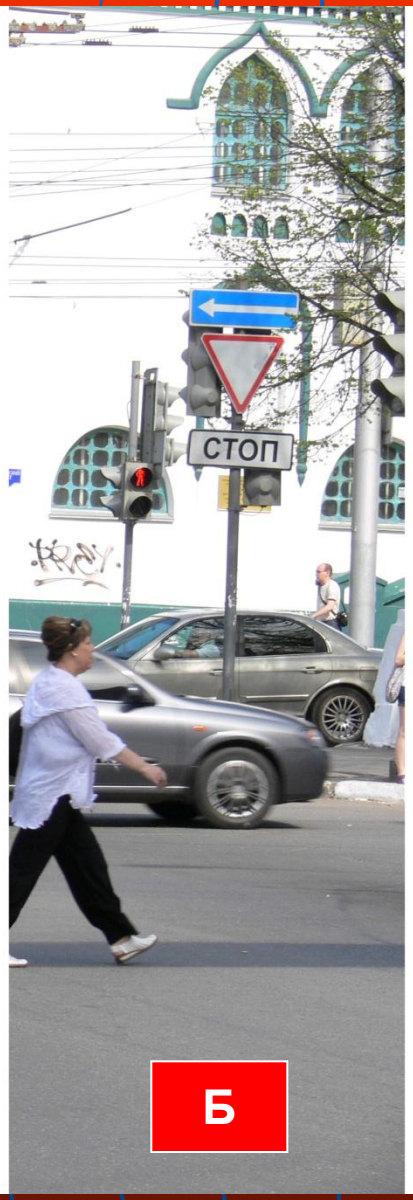

Б

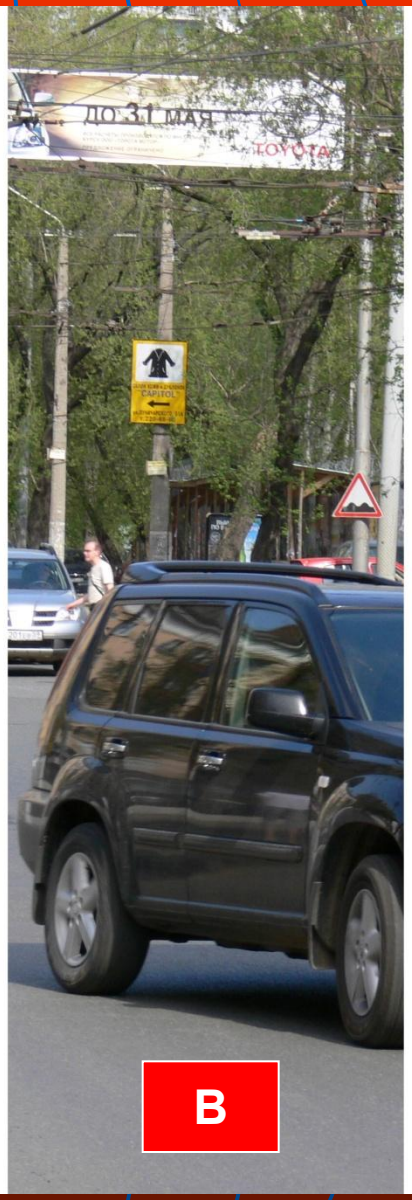

В

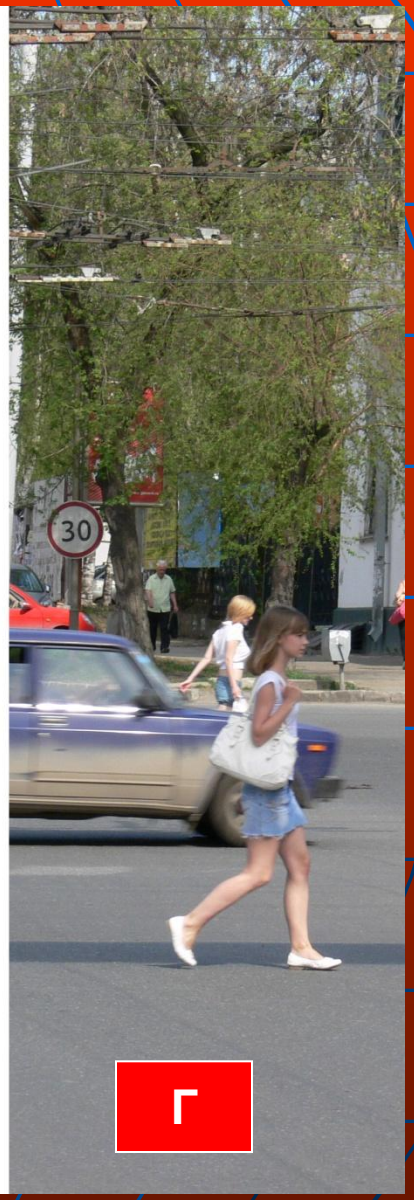

Г

10

0

Пермский край

Знатоки Правил дорожного движения

вопрос 10

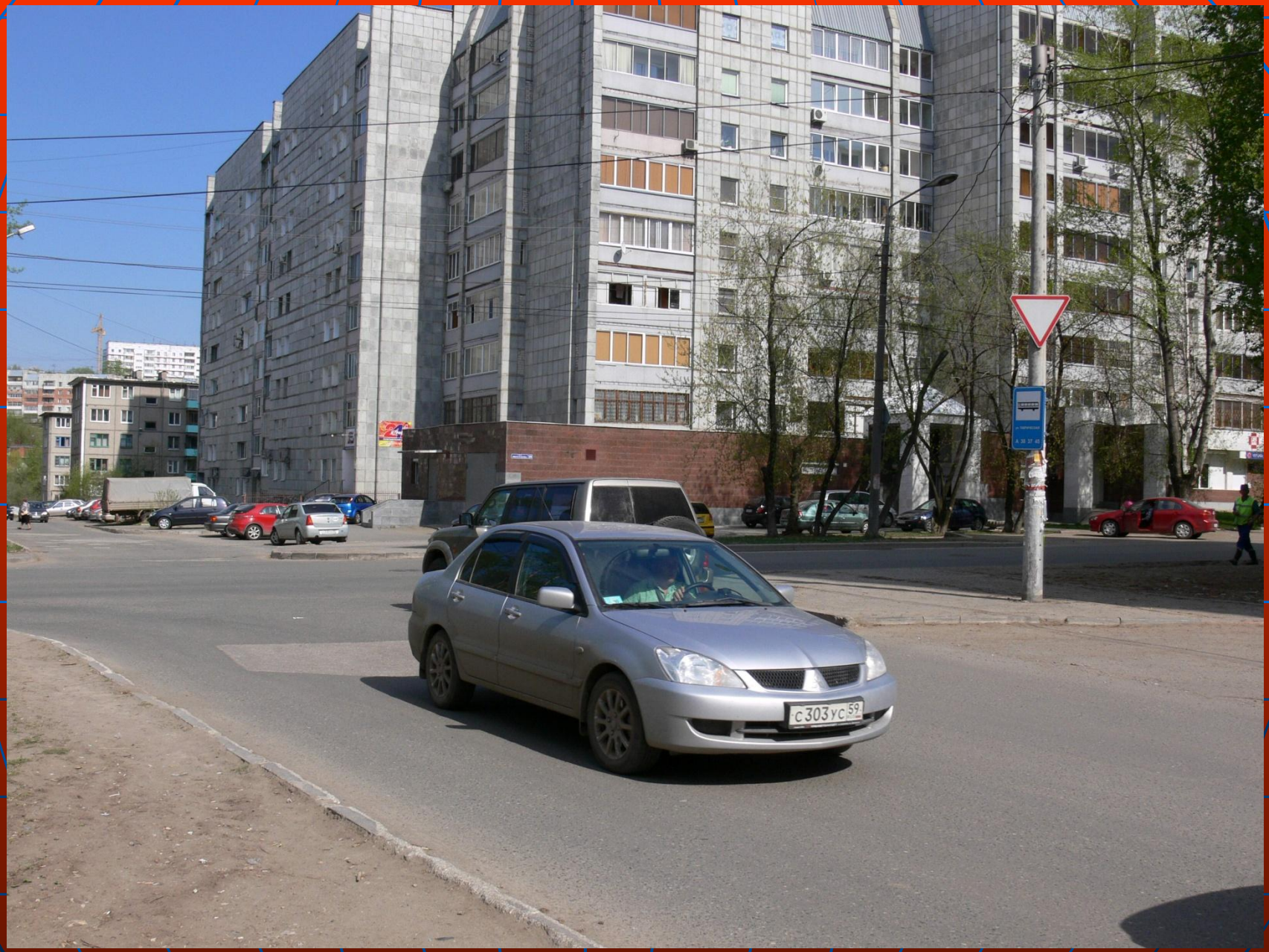

Фотографию вы увидите на 20 секунд

Блоки вы увидите на 10 секунд

ВНИМАТЕЛЬНО ПОСМОТРИТЕ НА ФОТОГРАФИЮ

20

0

Выпишите 2 лишних фрагмента

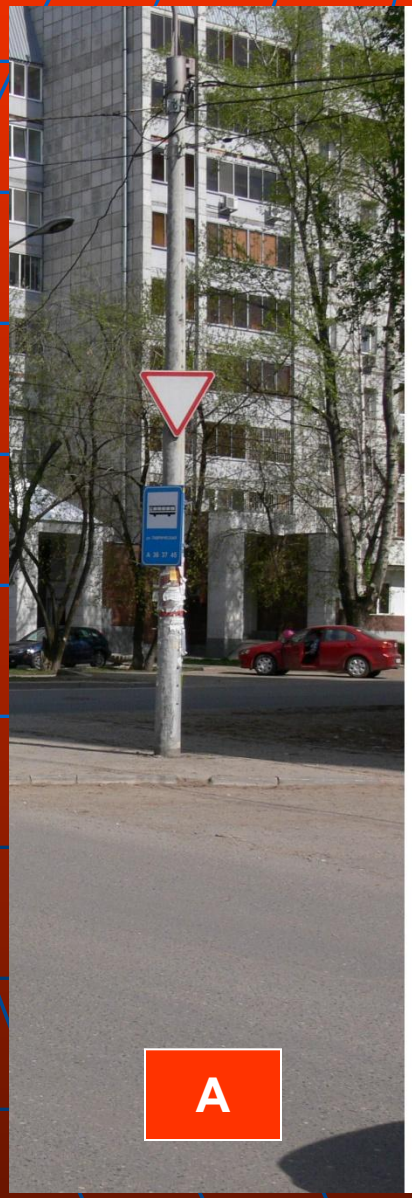

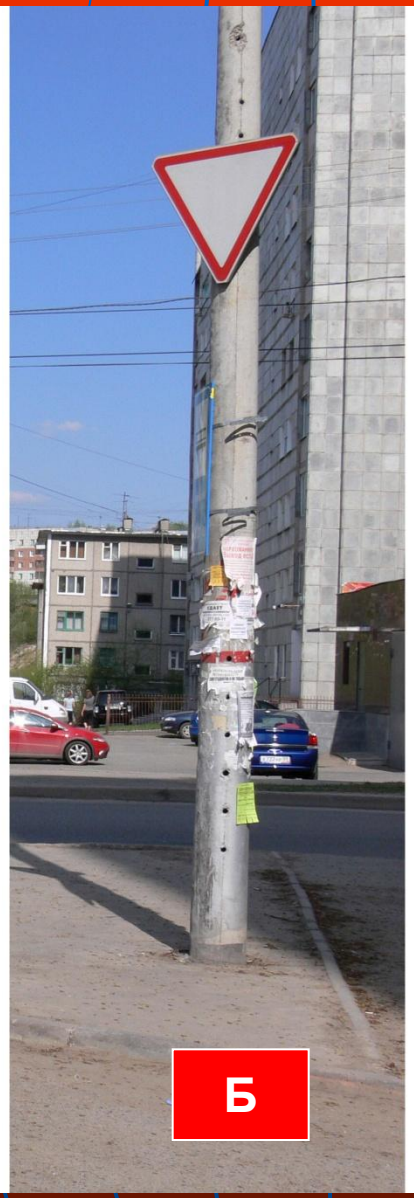

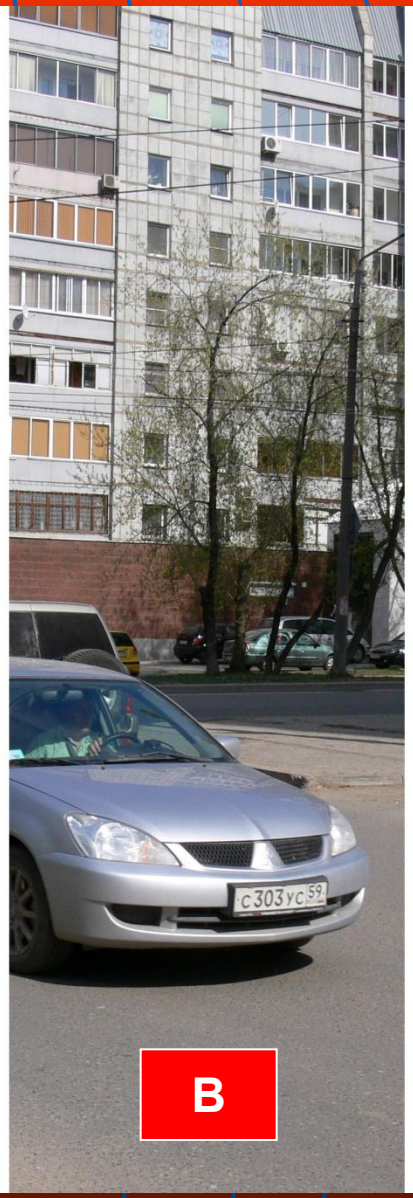

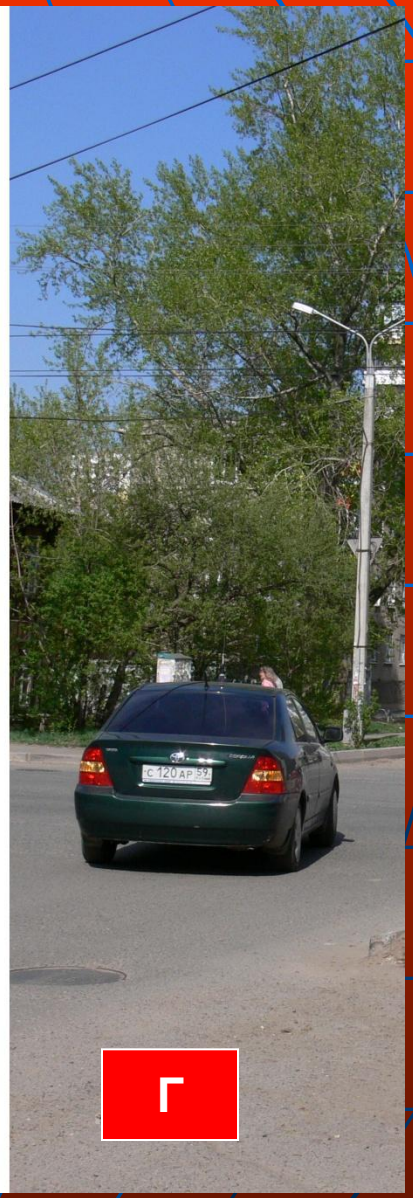

10

0

Пермский край

Знатоки Правил дорожного движения

вопрос 11

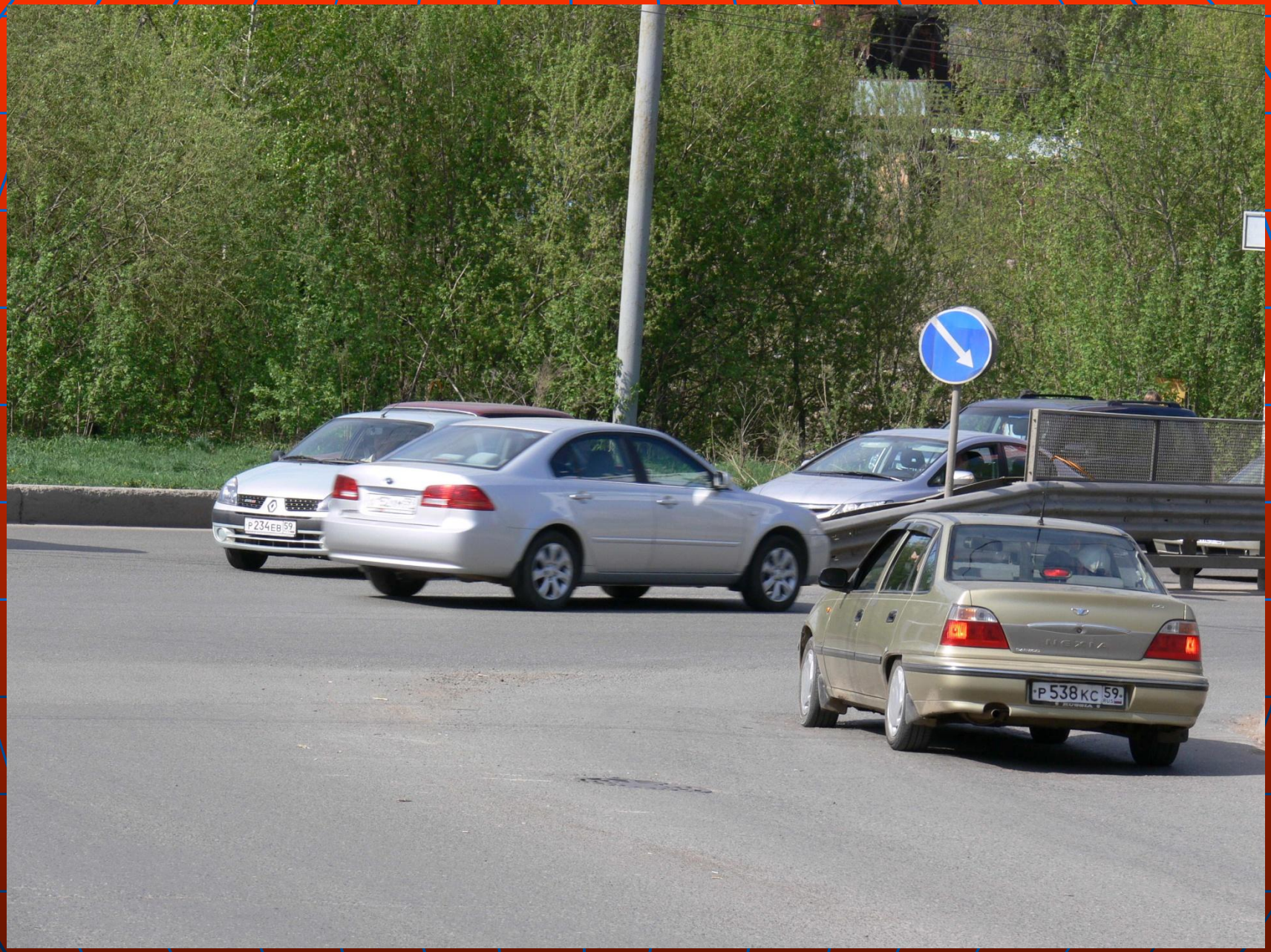

Фотографию вы увидите на 20 секунд

Блоки вы увидите на 10 секунд

ВНИМАТЕЛЬНО ПОСМОТРИТЕ НА ФОТОГРАФИЮ

20

0

Выпишите 2 лишних фрагмента

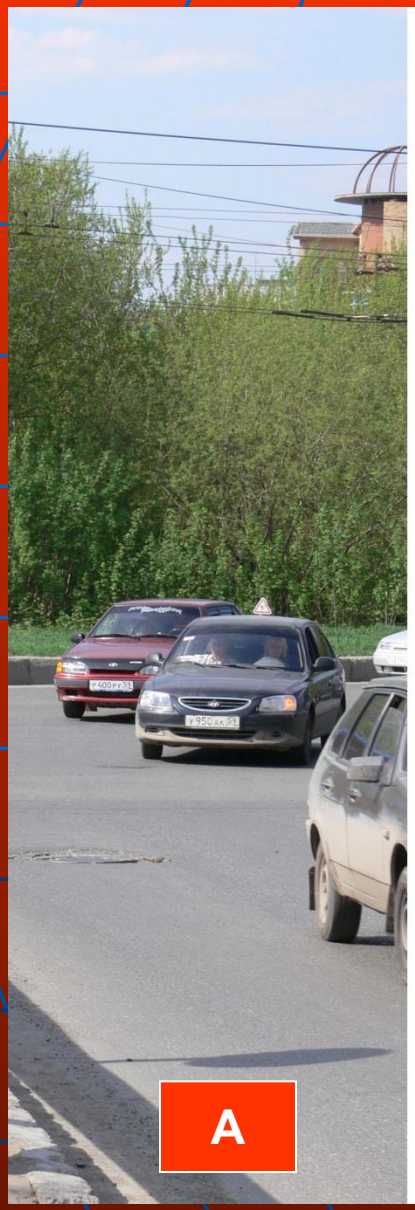

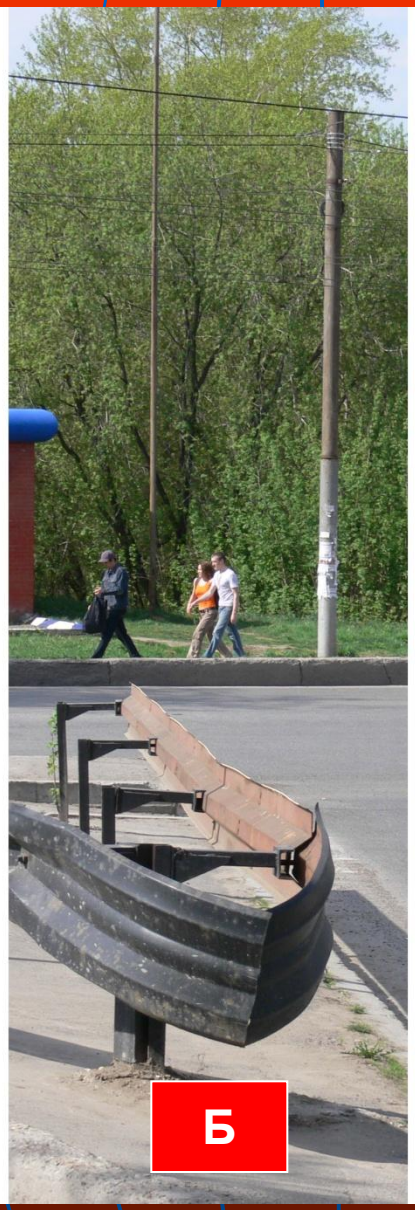

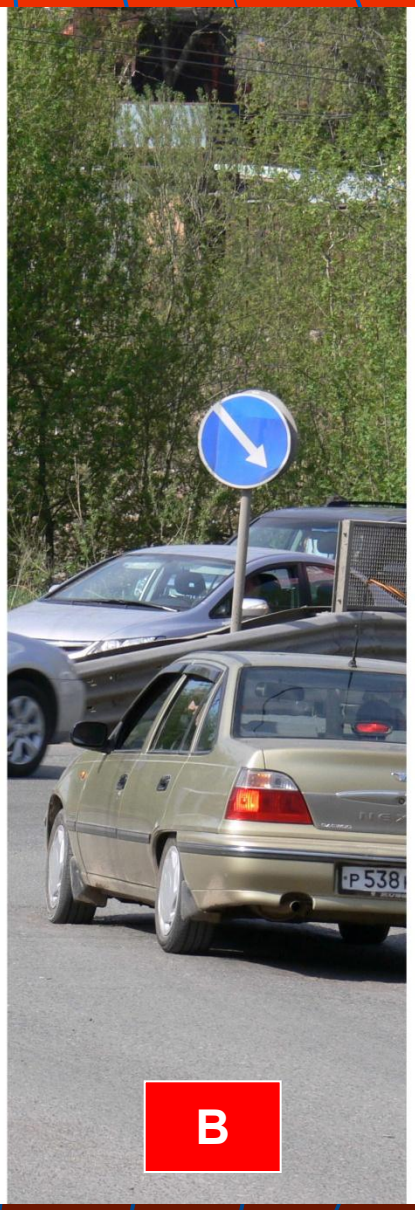

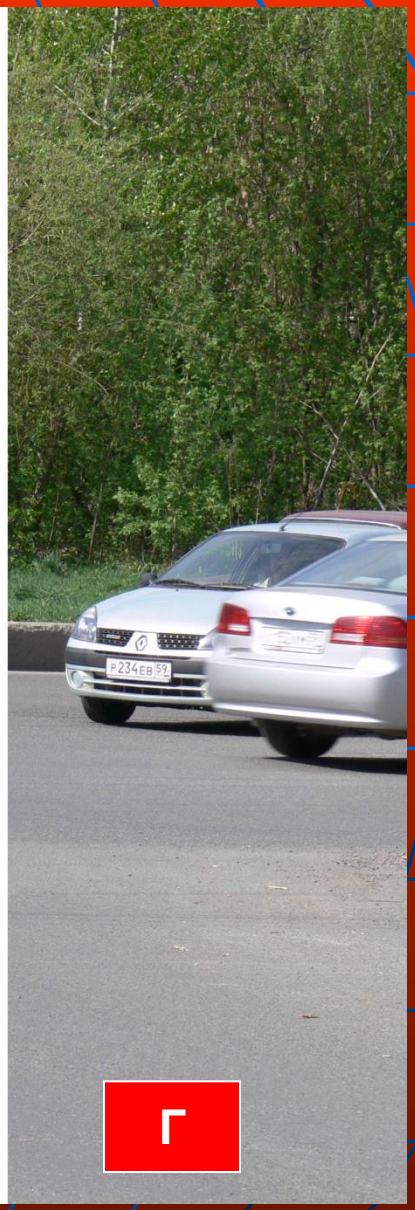

10

0

Пермский край

Знатоки Правил дорожного движения

вопрос 12

Картинку вы увидите на 20 секунд

Блоки вы увидите на 10 секунд

ВНИМАТЕЛЬНО ПОСМОТРИТЕ НА ФОТОГРАФИЮ

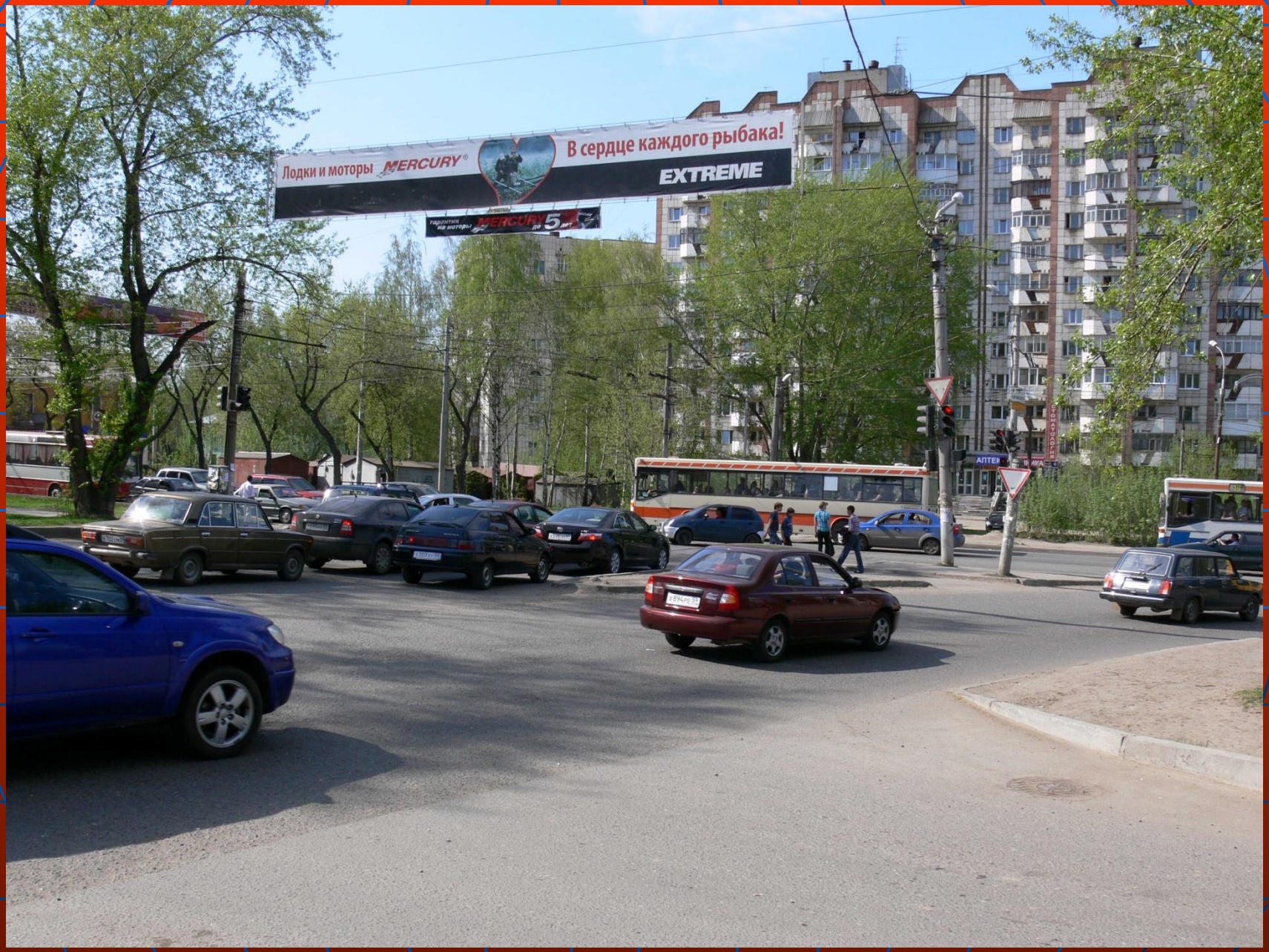

20

0

Выпишите 2 лишних фрагмента

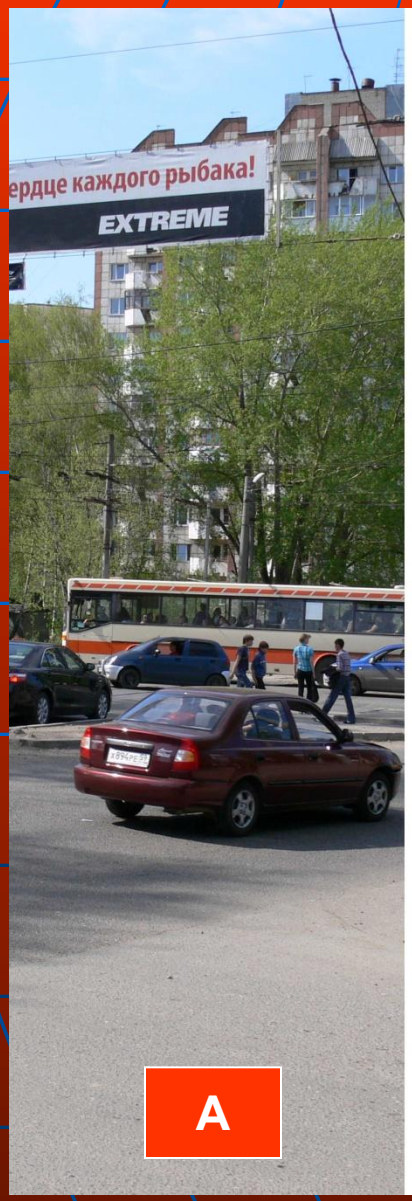

А

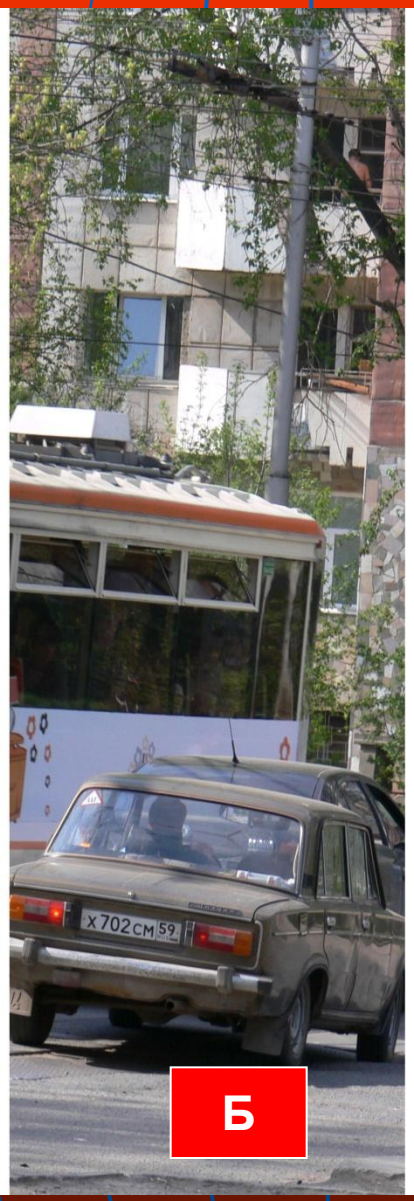

Б

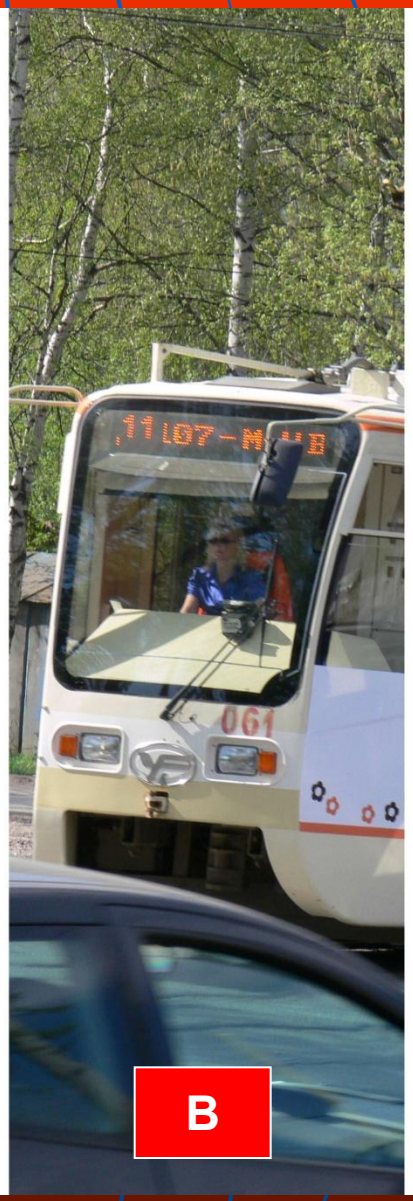

В

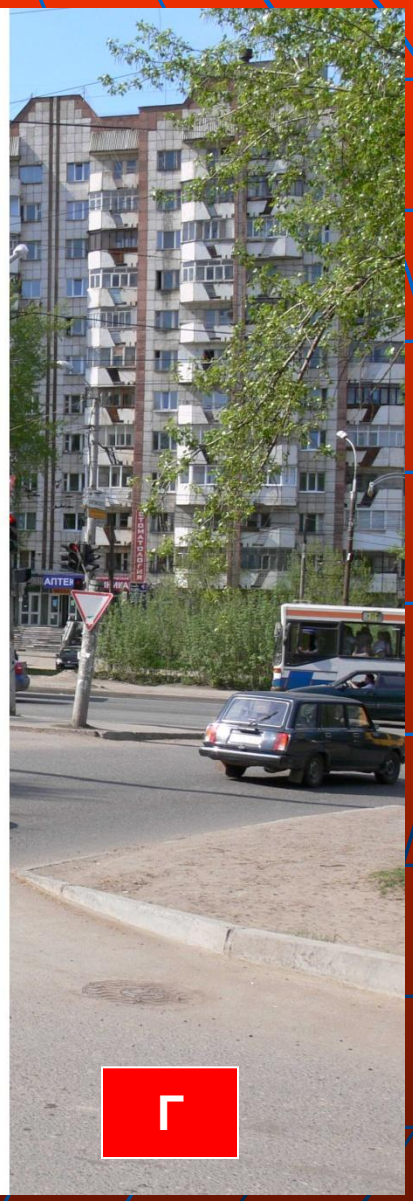

Г

10

0

Пермский край

Знатоки Правил дорожного движения

вопрос 13

Картинку вы увидите на 20 секунд

Блоки вы увидите на 10 секунд

ВНИМАТЕЛЬНО ПОСМОТРИТЕ НА ФОТОГРАФИЮ

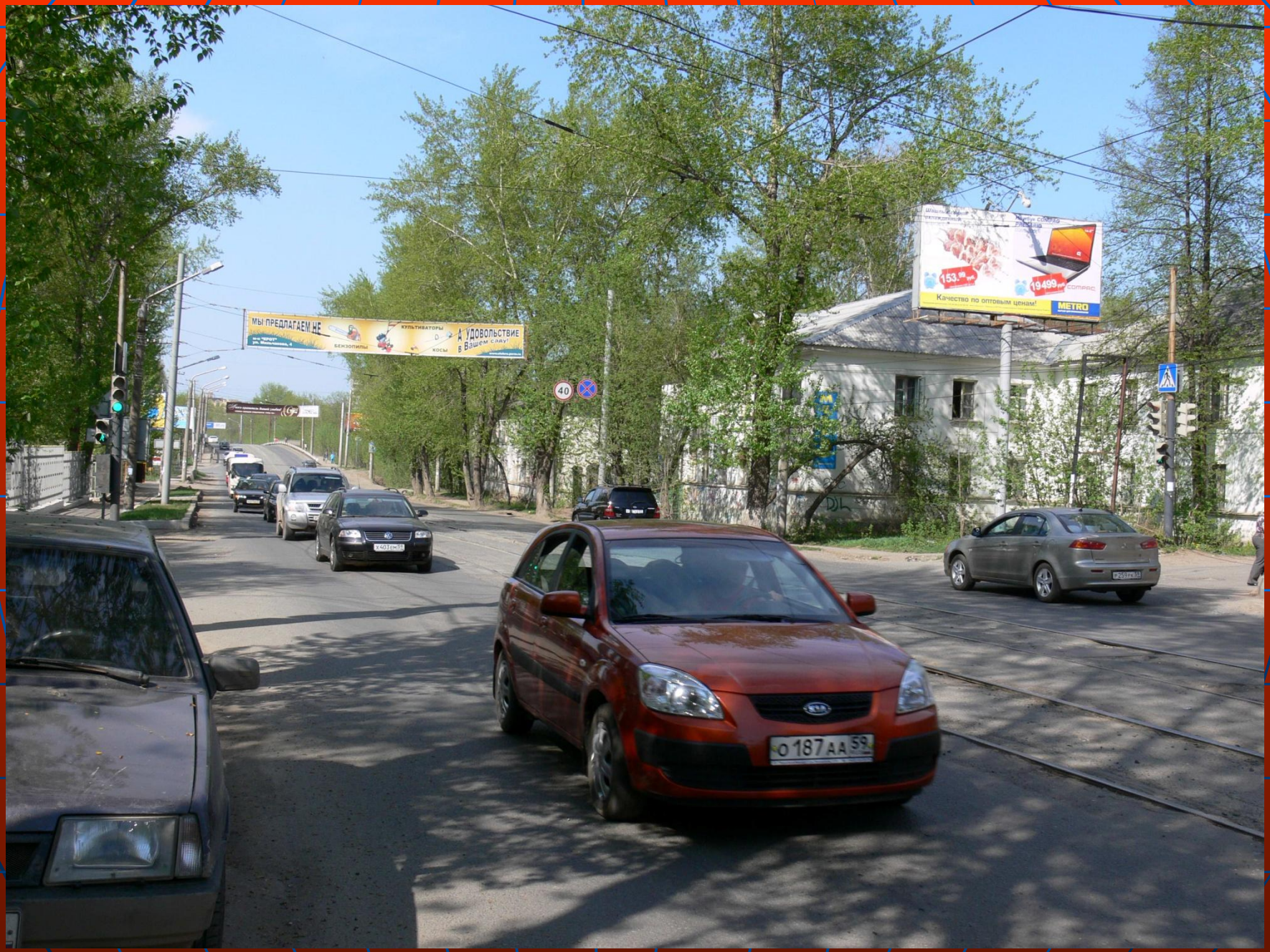

20

0

Выпишите лишние блоки

Выпишите 2 лишних фрагмента

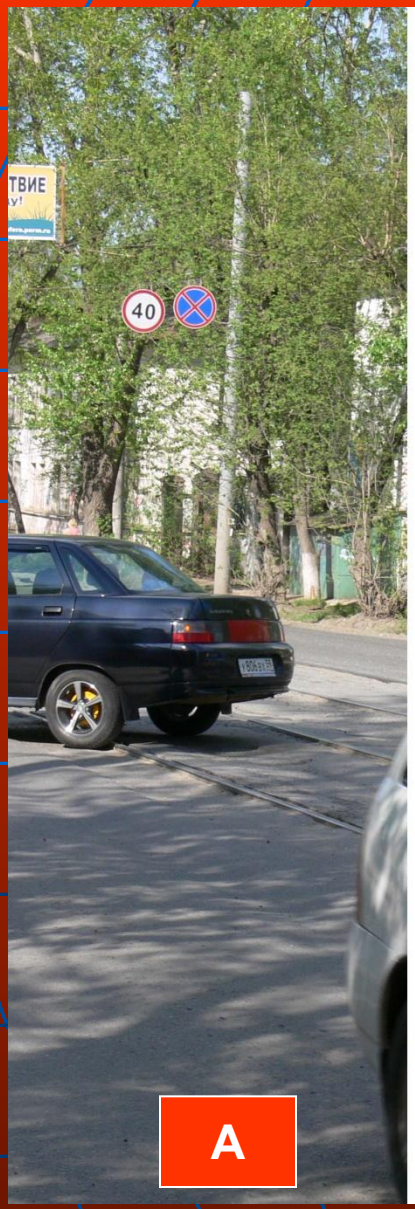

А

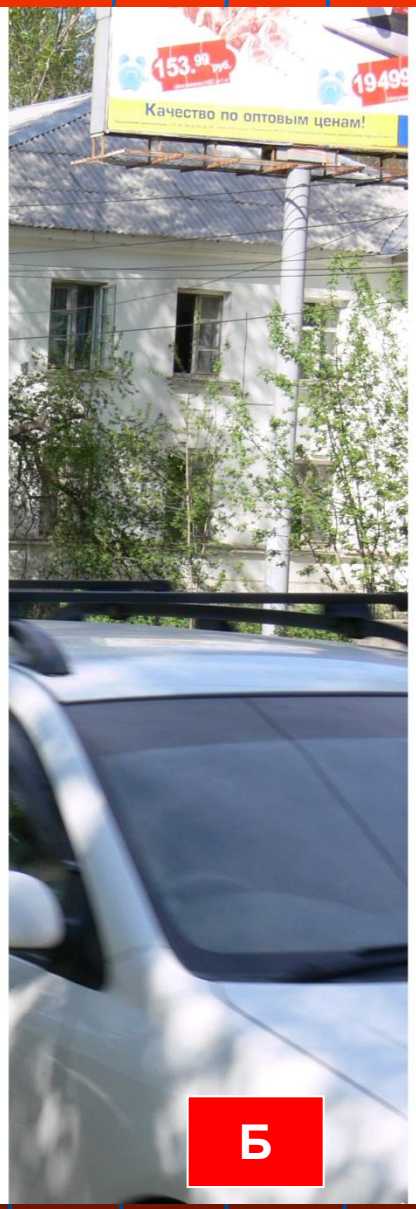

Б

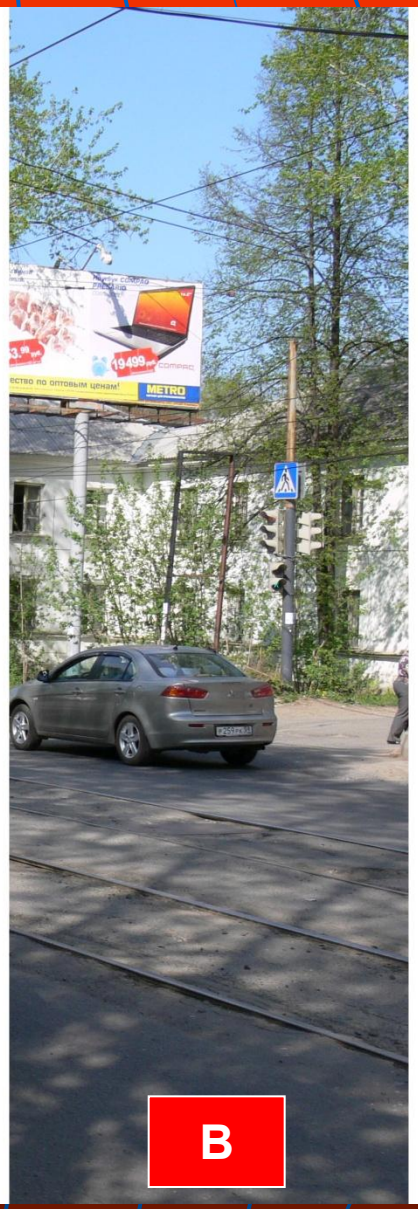

В

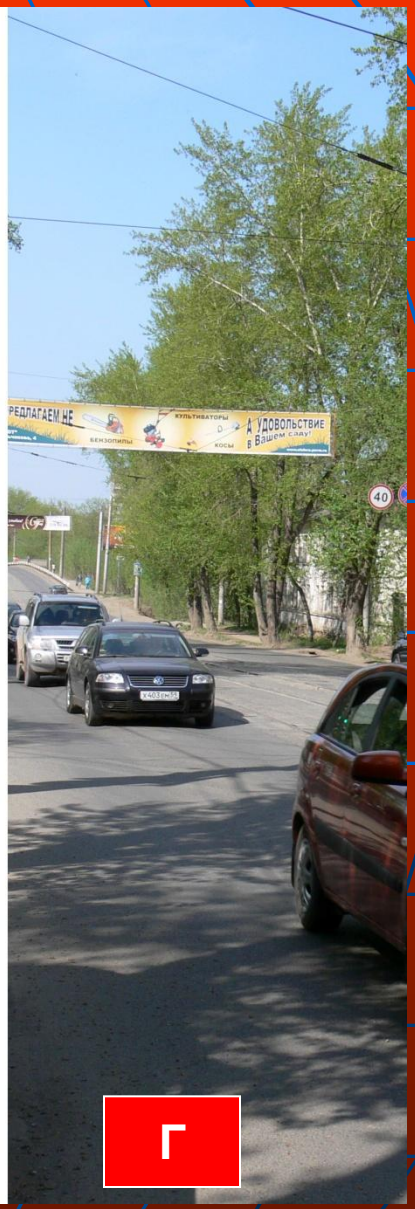

Г

10

0

Знатоки Правил дорожного движения

вопрос 14

Картинку вы увидите на 20 секунд

Блоки вы увидите на 10 секунд

ВНИМАТЕЛЬНО ПОСМОТРИТЕ НА ФОТОГРАФИЮ

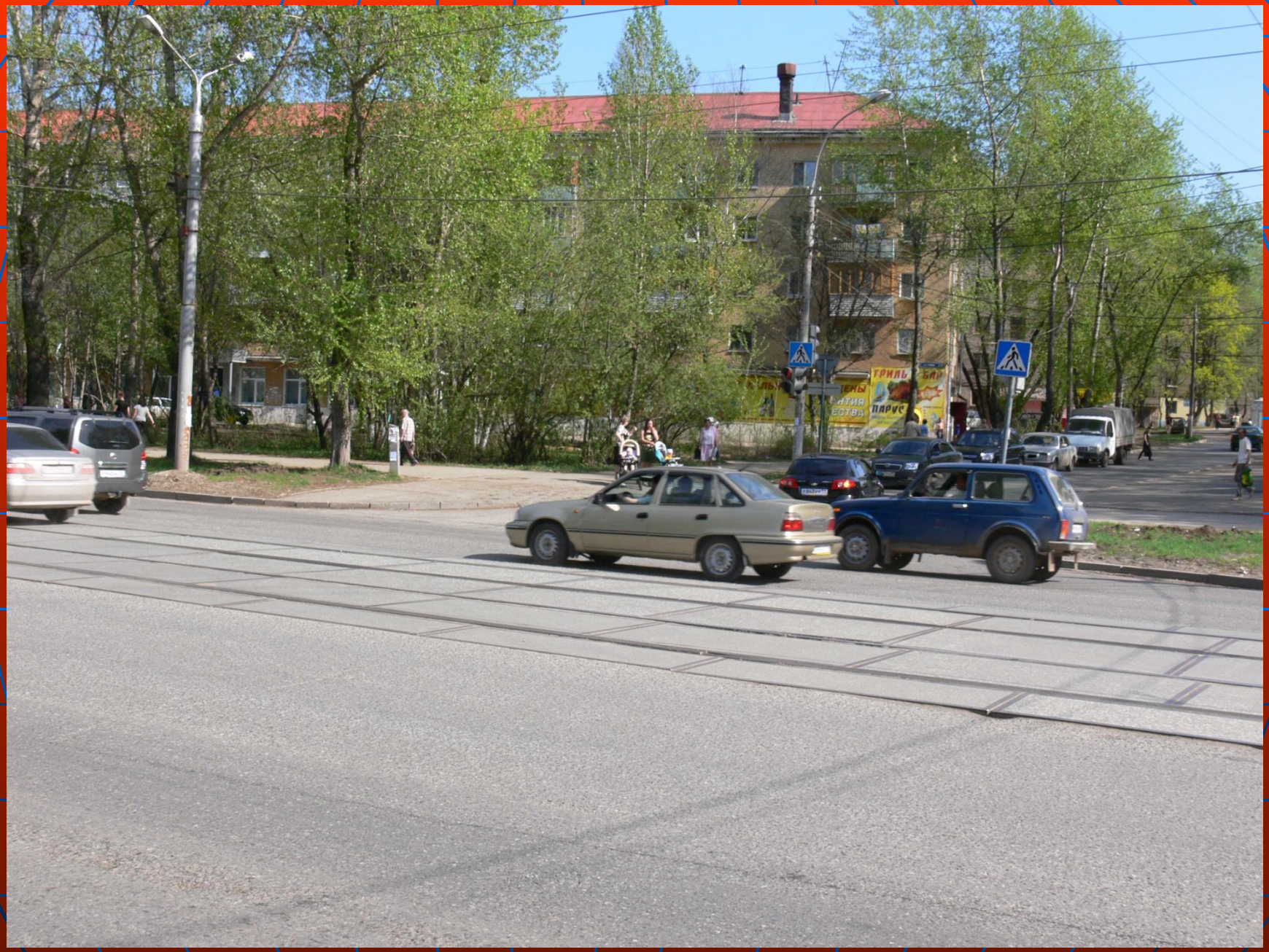

20

0

Выпишите 2 лишних фрагмента

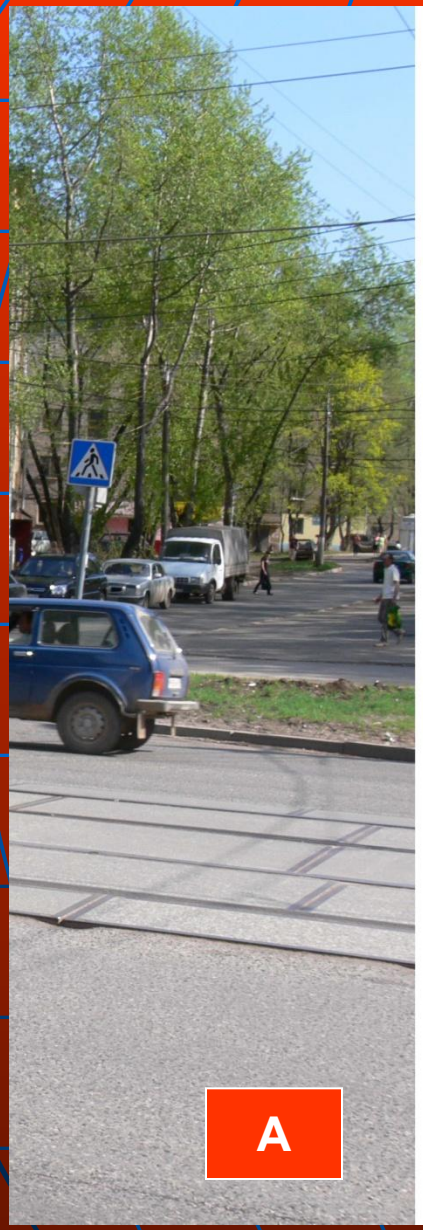

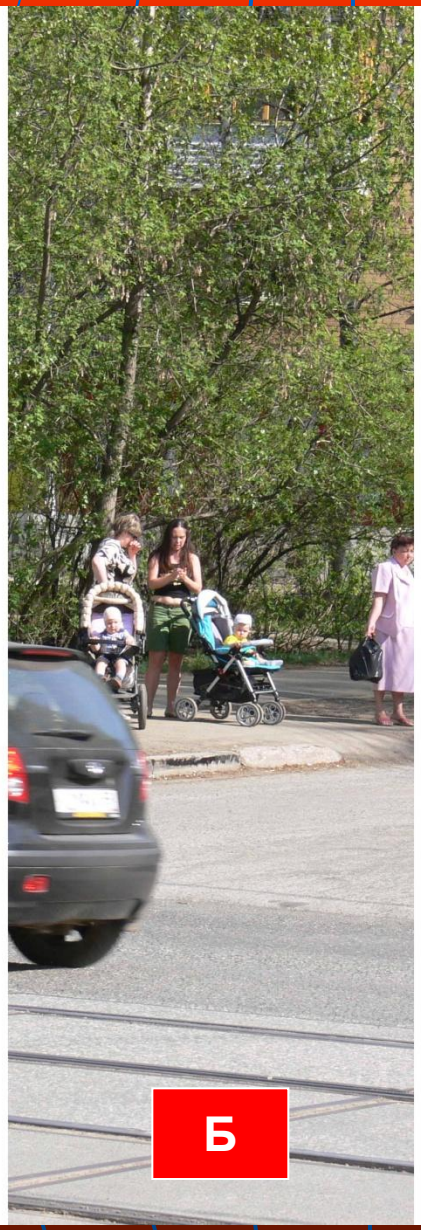

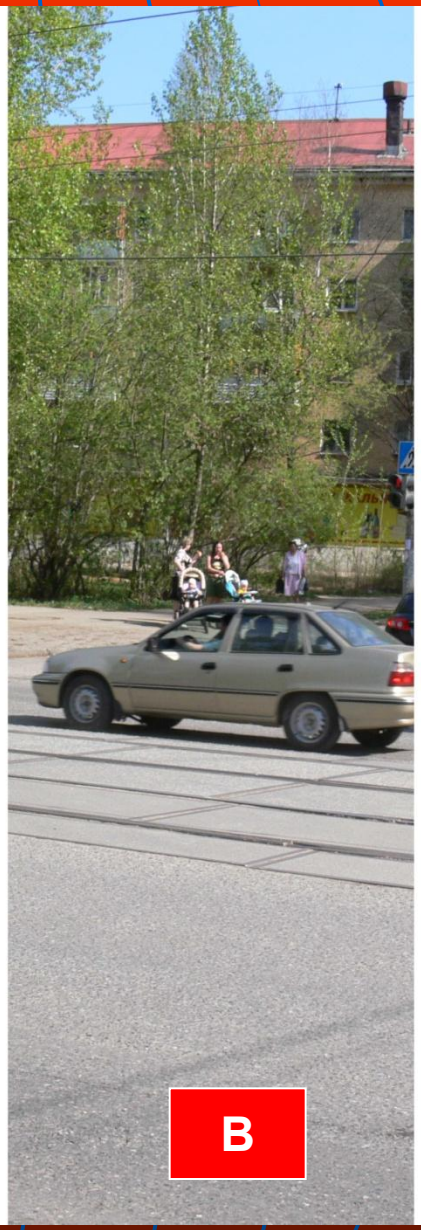

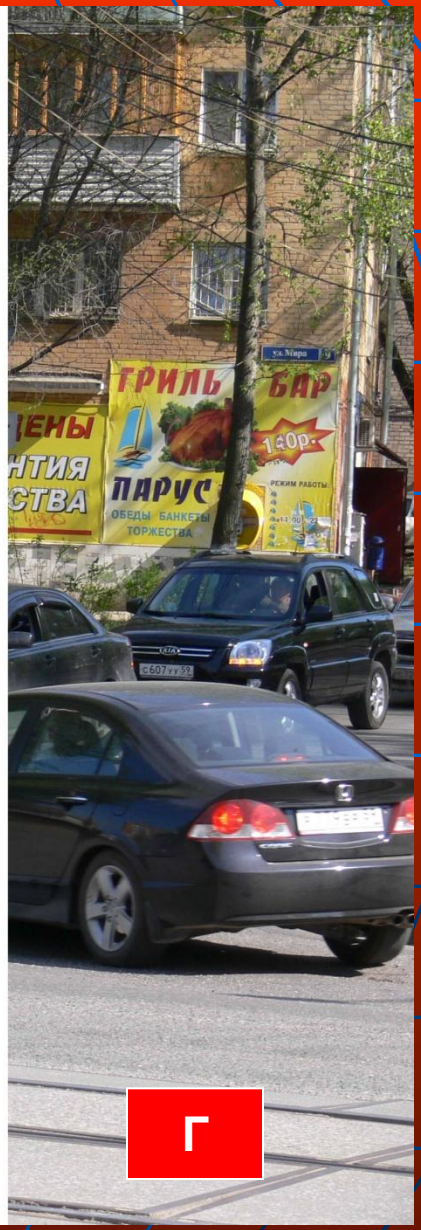

10

0

Знатоки Правил дорожного движения

Конец