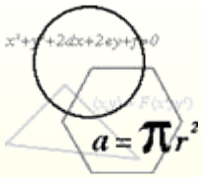

Площадь круга.

Ткаченко И. В.

Гимназия №5

г. Мурманск

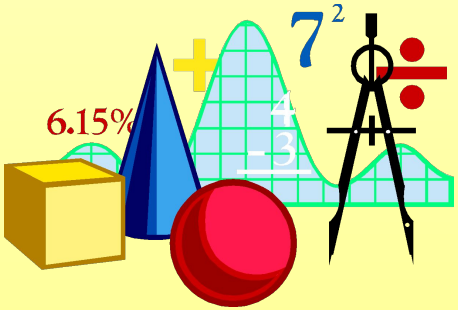

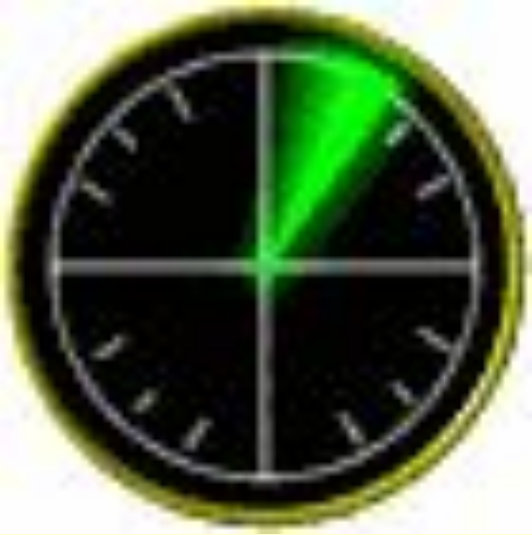

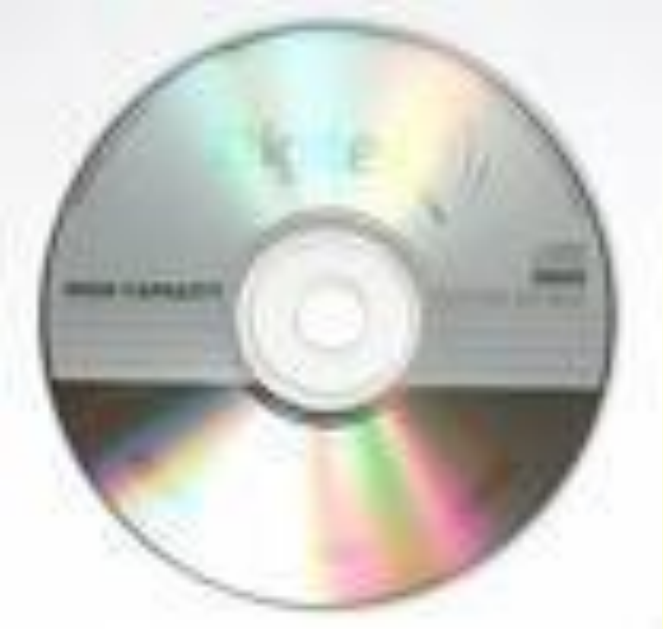

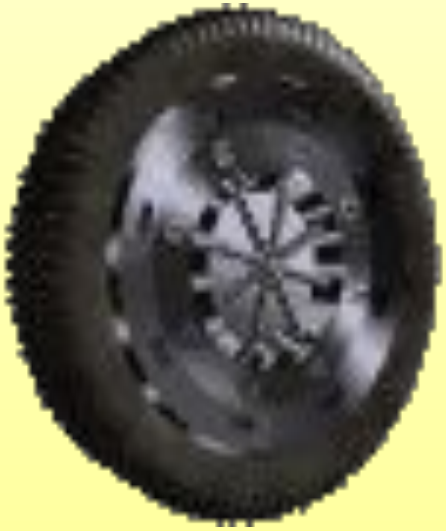

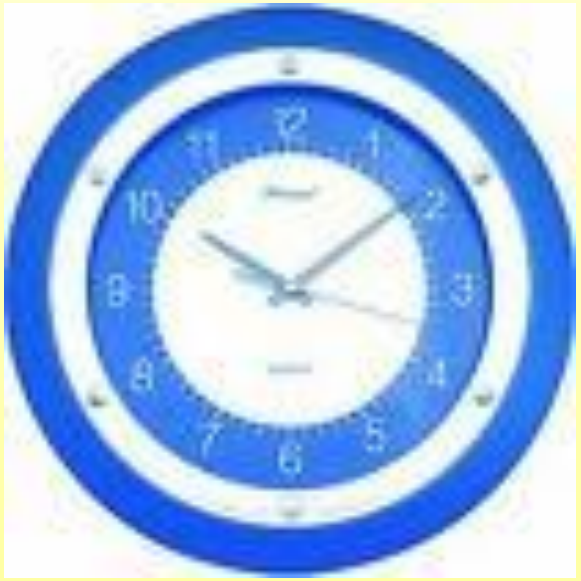
12
1
2
3
4
5
6
7
8
9
10
11

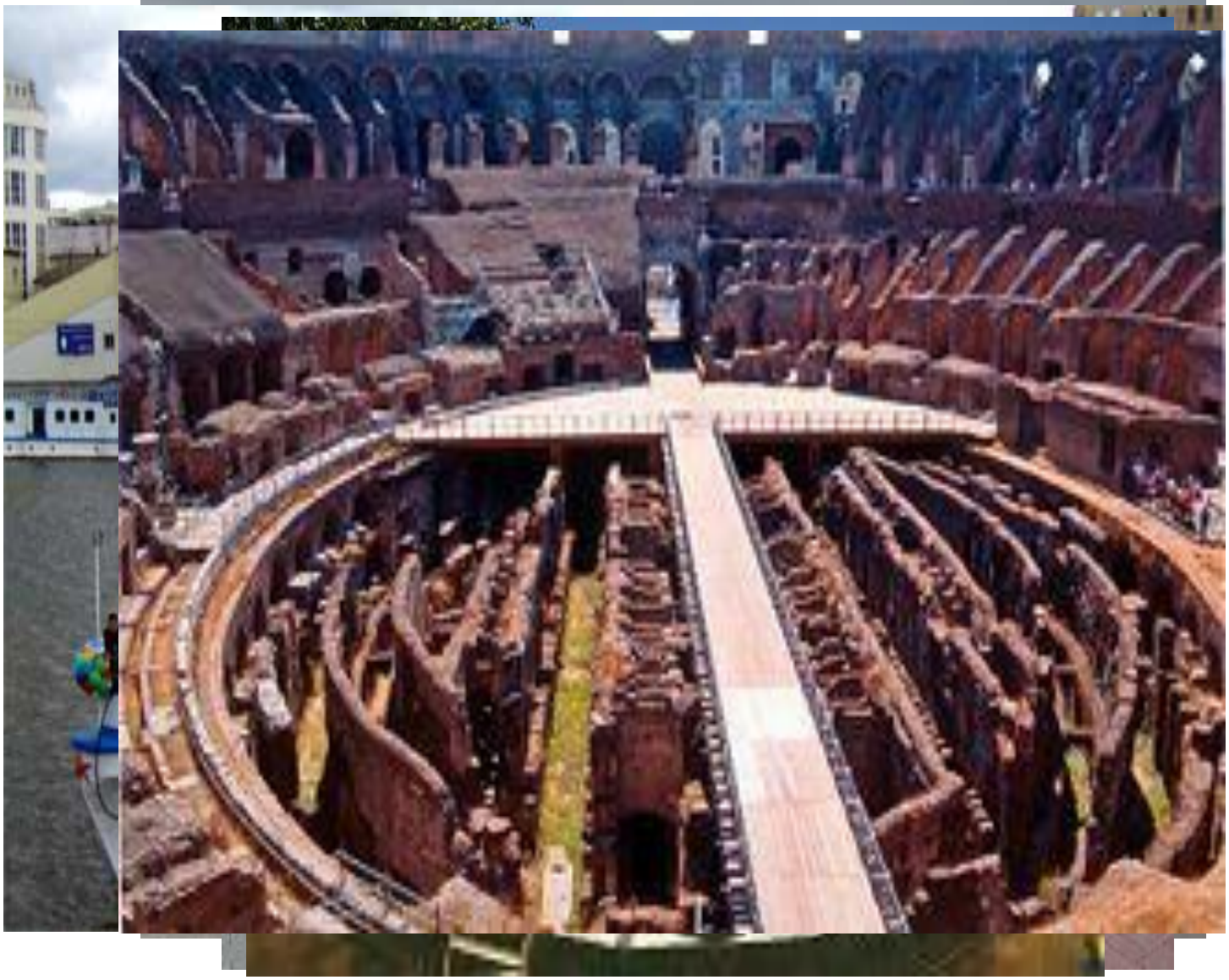

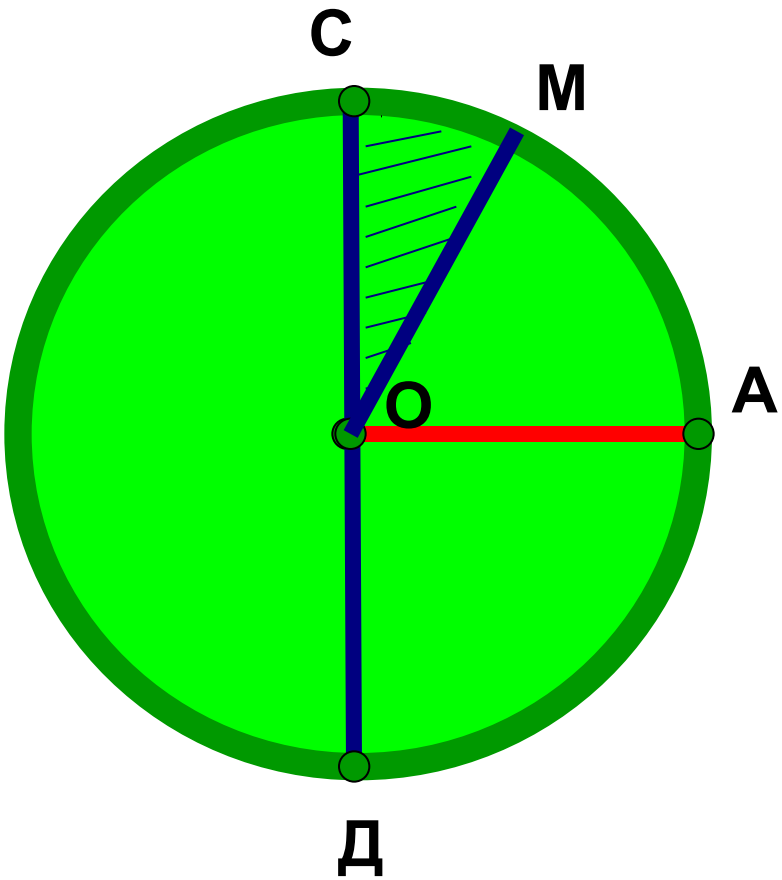

О - центр круга

ОА - радиус (r)

СД - диаметр (d)

СОМ- сектор

$C = \pi d$

$C = 2\pi r$

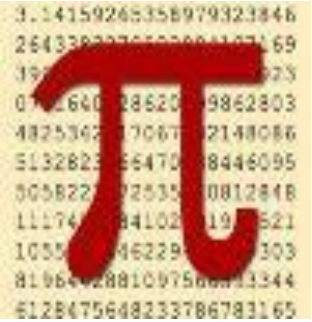

Площадь круга-S

=3,1415926536…

Кто и шутя, и скоро пожелаетъ
«Пи» узнать число — ужъ знаетъ.

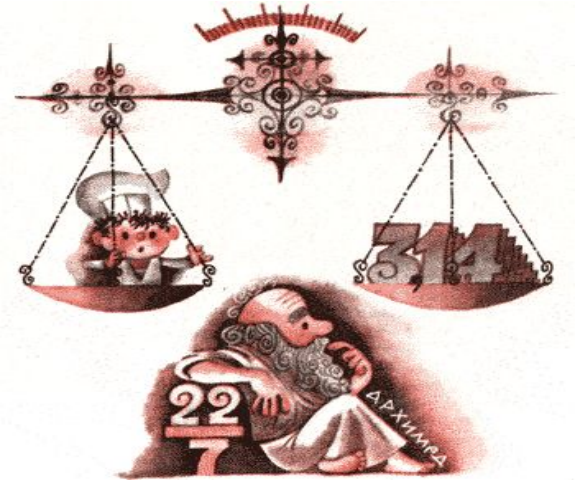

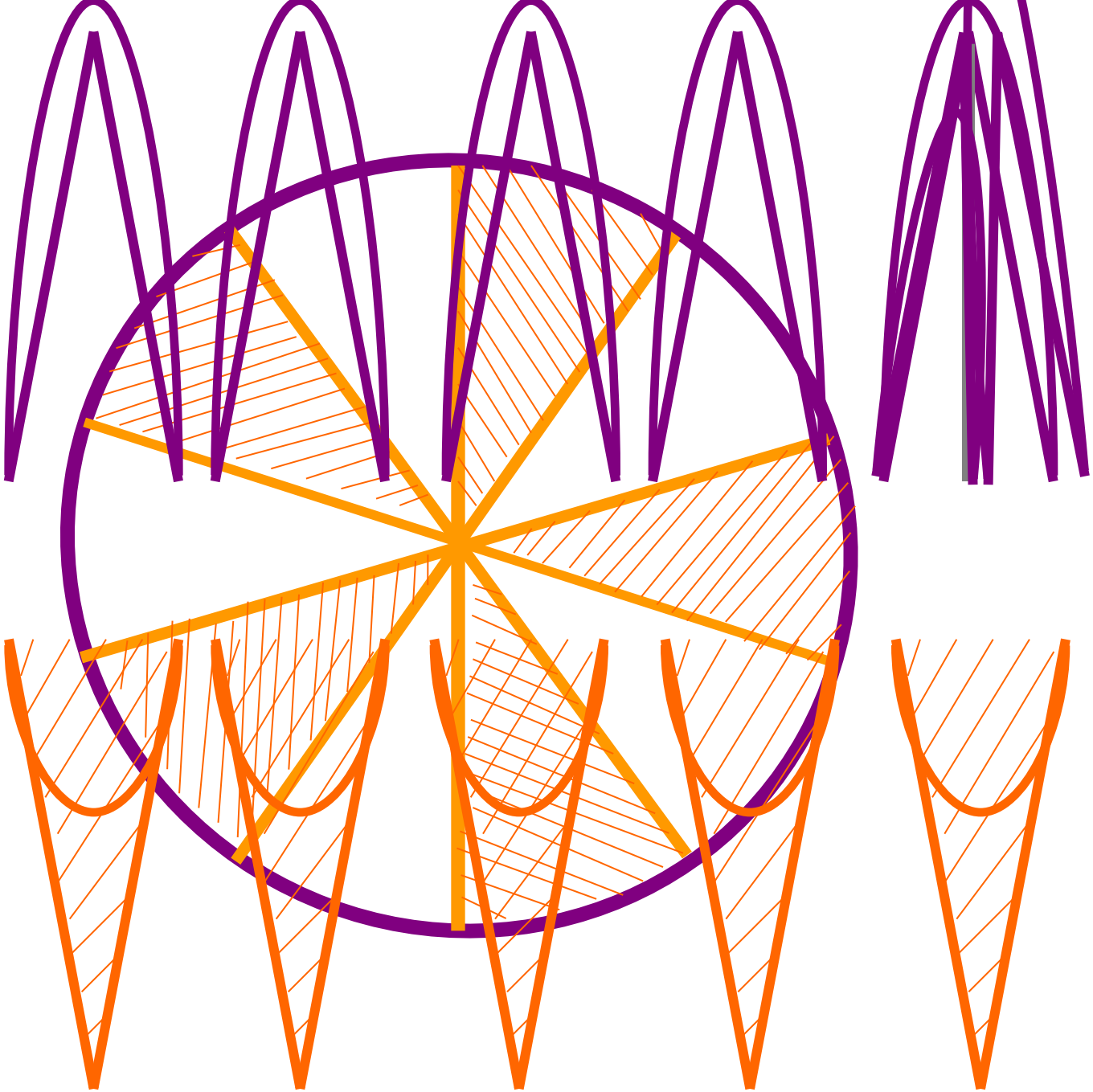

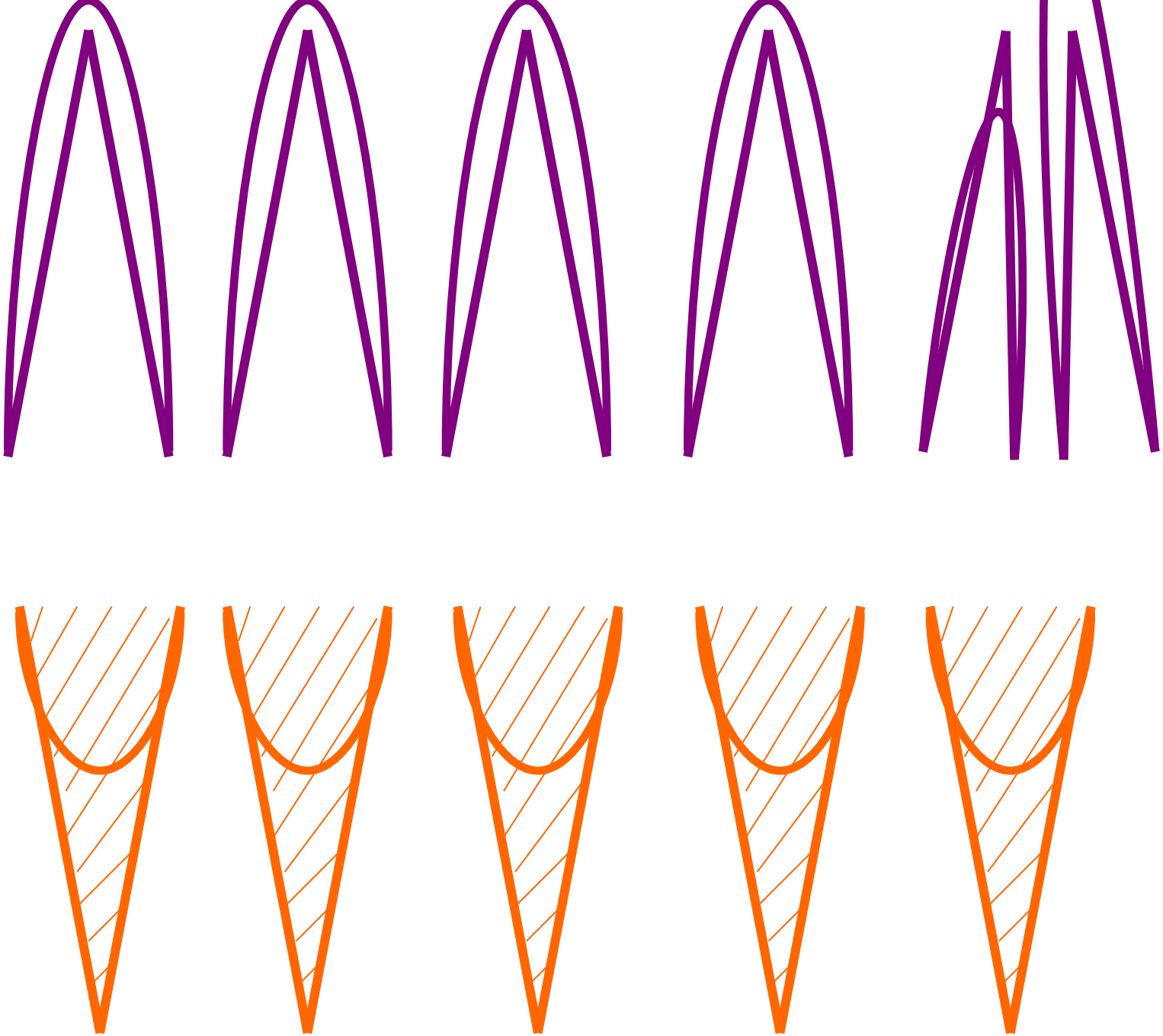

$$C = 2\pi r \longrightarrow \frac{C}{2} = \pi r$$

$$S = \frac{C}{2} \cdot r = \pi r \cdot r = \pi r^2$$

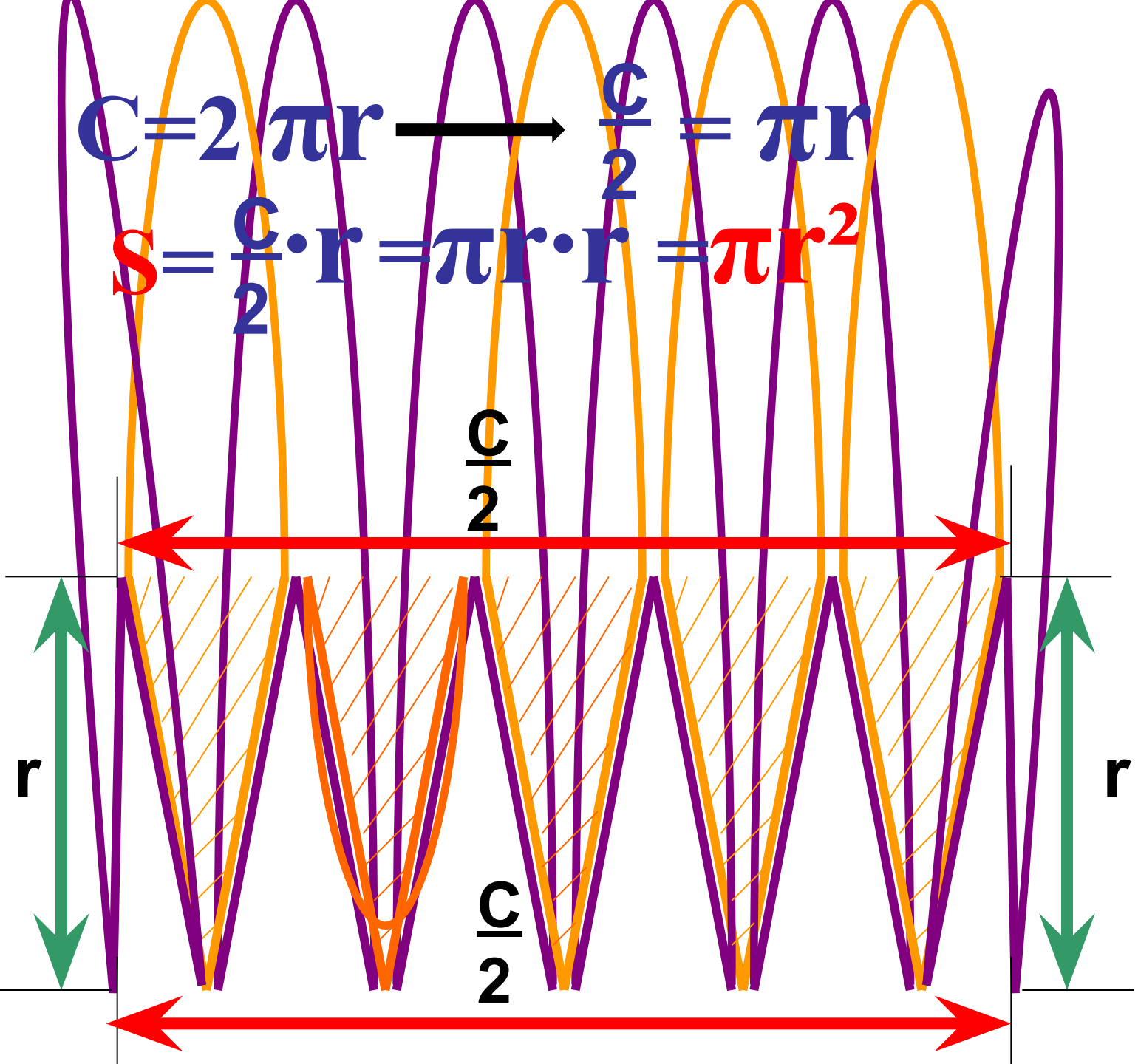

$$S=\pi r^2$$

$$\pi \approx 3$$

r	1м	4см	5дм	10м
s	3м²	48см²	75дм²	300м²

ЦИРК !

ЦИРК !

ЦИРК !

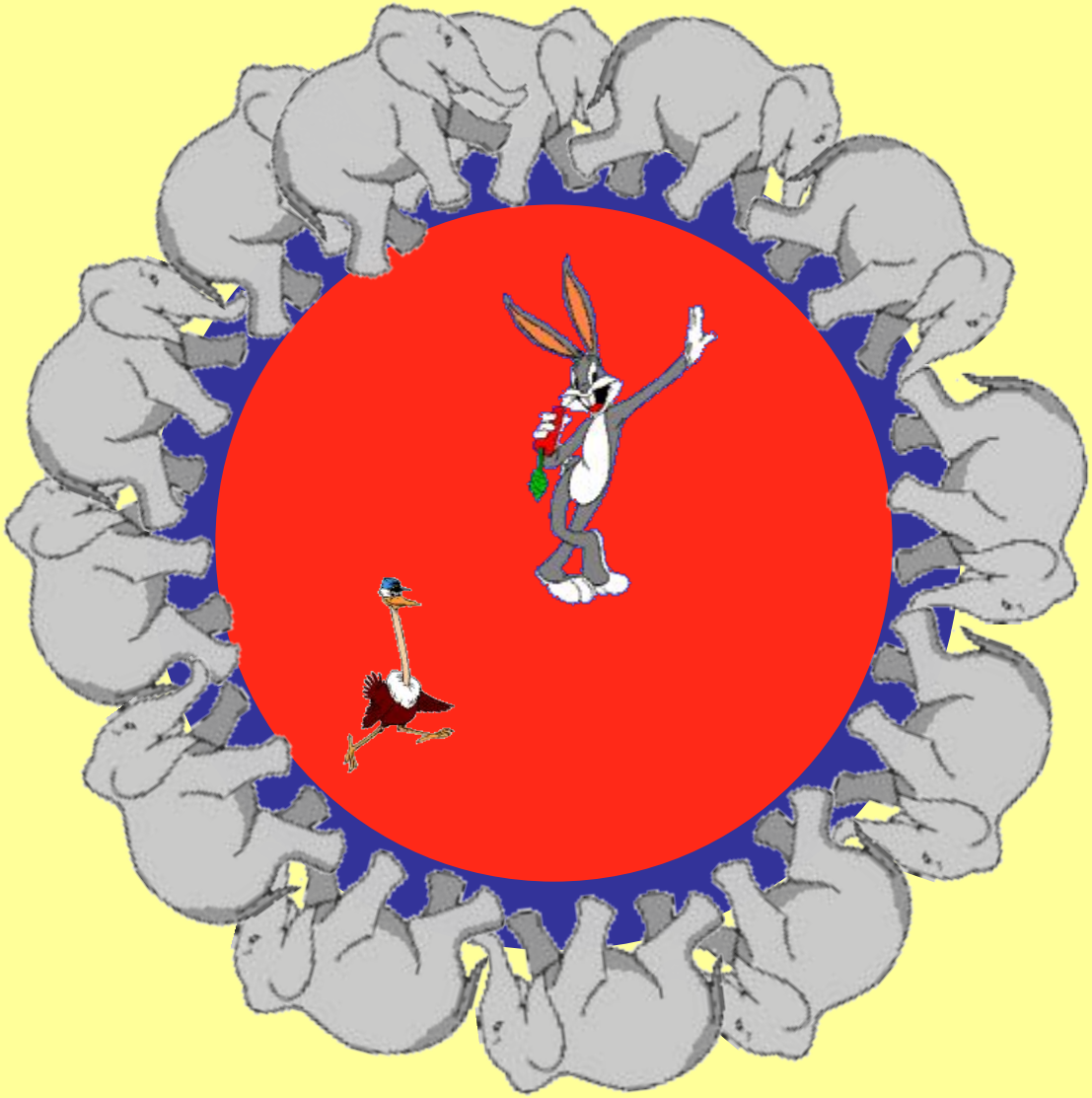

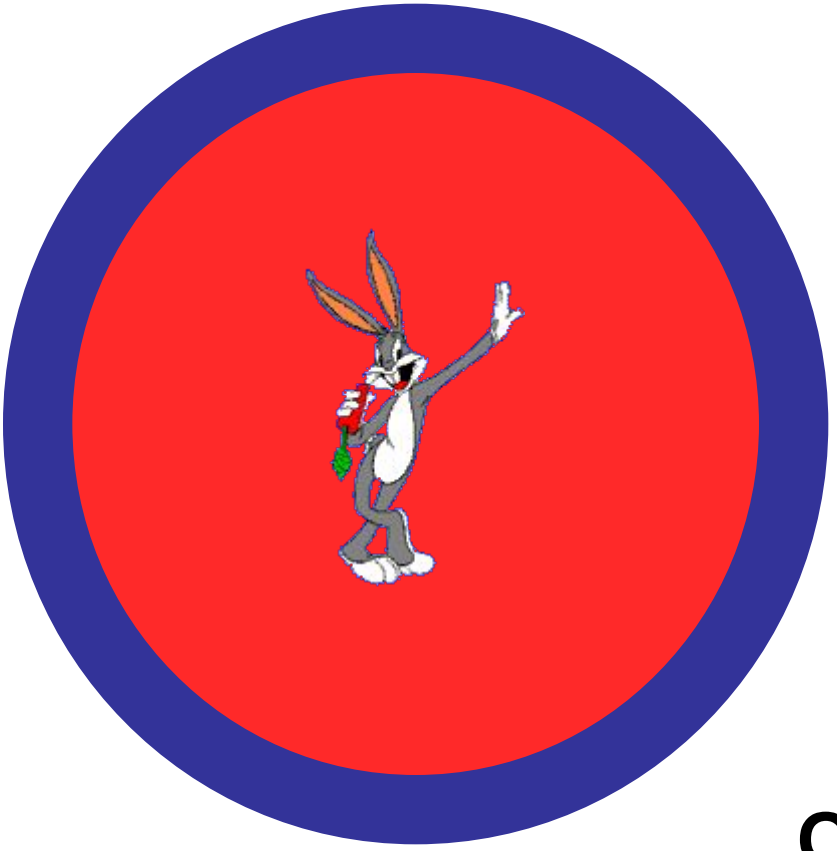

Известно, что во всех цирках мира диаметр арены равен 13 м. Найдите площадь цирковой арены.

Возьмите $\pi \approx 3$

$$S=\pi r^2$$

$$r=d:2$$

$$r=13:2=6,5(м)$$

$$S \approx 3\cdot 6,5^2=3\cdot 42,25=$$
$$=126,75\ (м^2)$$

Ответ: площадь цирковой арены 126,75 м².

Найдите площади закрашенных фигур

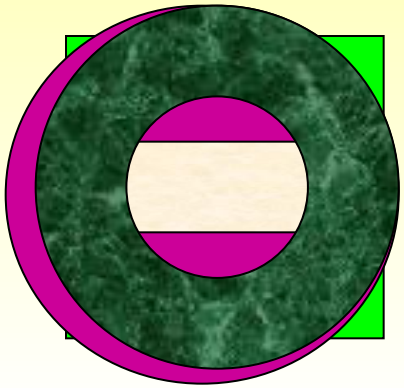

R=7 см

r=5 см

a=1,5 см

R=3,2 см

b=2,4 см

$S = 3,14 \cdot 5^2 - 3,14 \cdot 3^2 = 78,5 - 28,26 = 50,24$ (см²)

$S = 3,14 \cdot 3,2^2 - 3,14 \cdot 2,4^2 = 32,14 - 18,09 = 14,05$ (см²)

$S = 3,14 \cdot 7^2 - 3,14 \cdot 6^2 = 153,86 - 113,04 = 40,82$ (см²)

$S = 3,14 \cdot 6,4^2 - 3,14 \cdot 6^2 = 128,6 - 113,04 = 15,56$ (см²)

Спасибо за урок!