Это интересно!!!

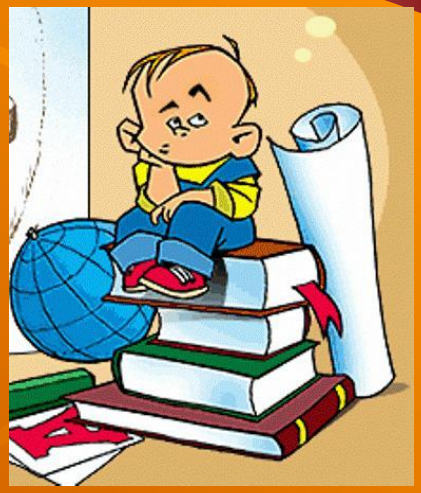

Математическая викторина

Математика 5 – 6

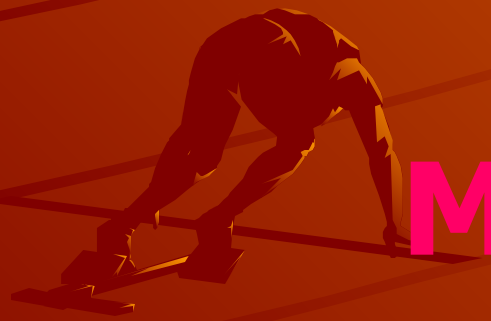

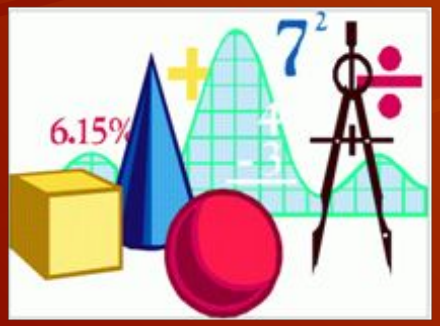

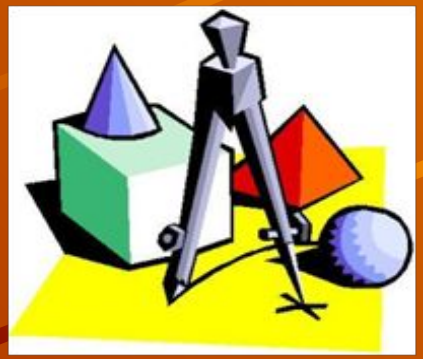

- 1.

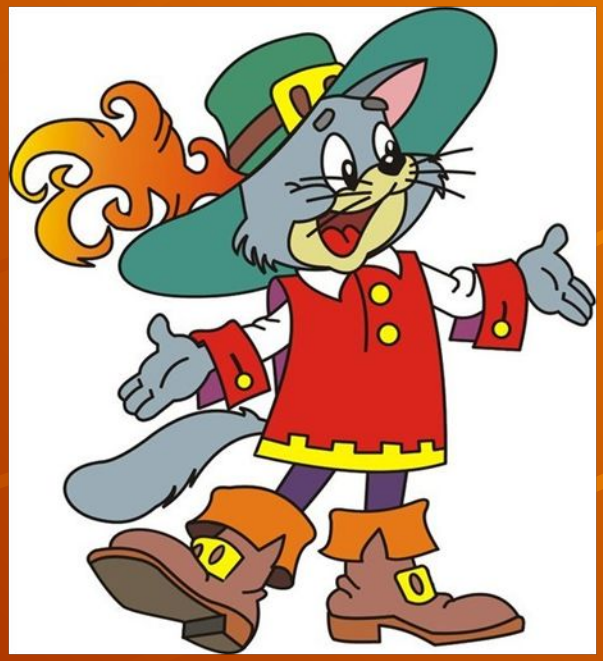

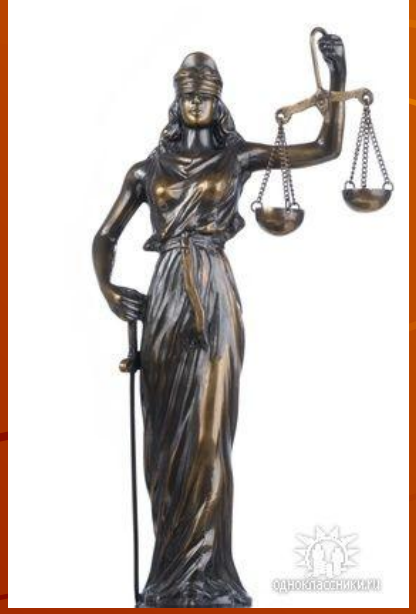

Кот в Сапогах поймал четырех щук и еще половину улова. Сколько щук поймал Кот в Сапогах?

Ответ: 6

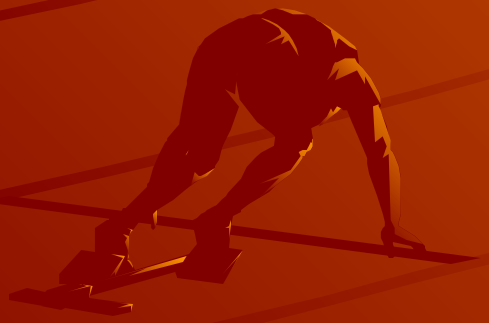

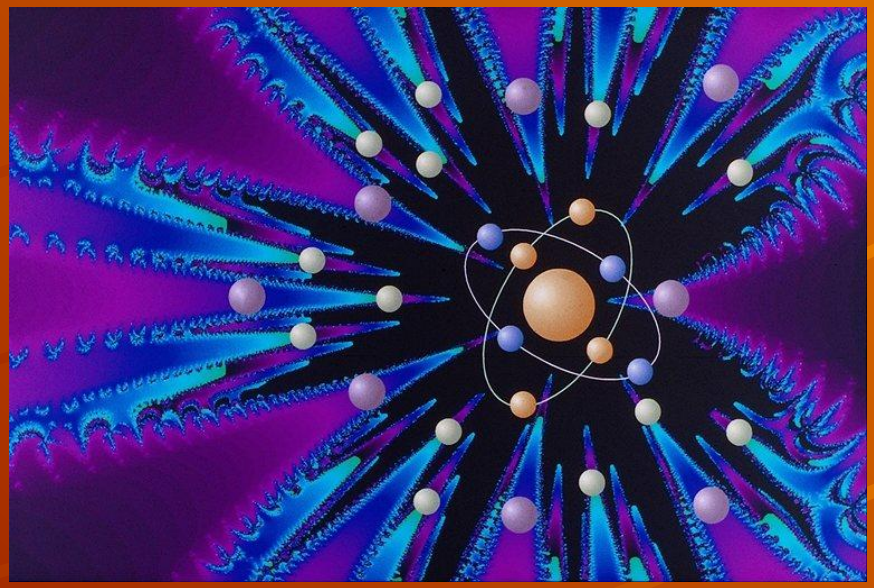

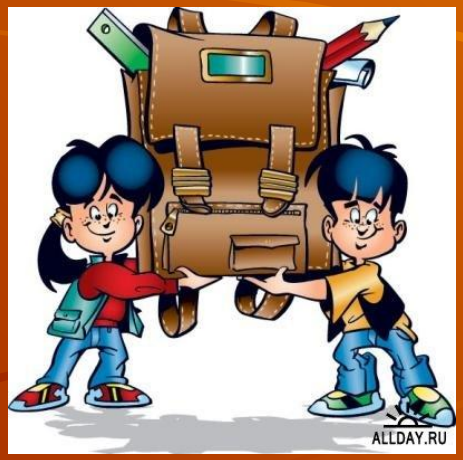

- Коробка с печеньем весят 330 грамм. Коробка весит в 10 раз меньше печенья. Сколько весит печенье?

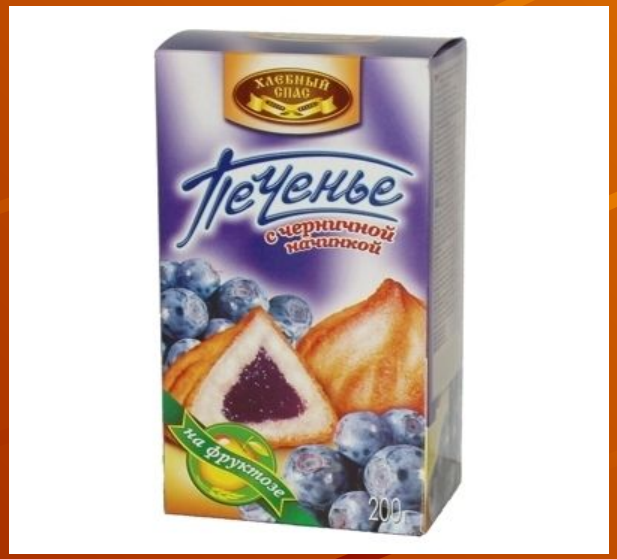

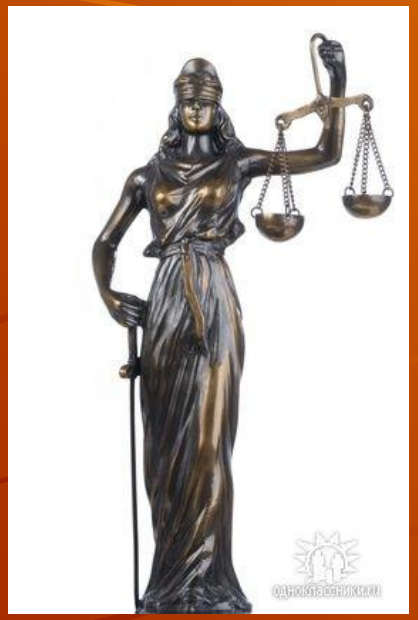

- Ответ: 300

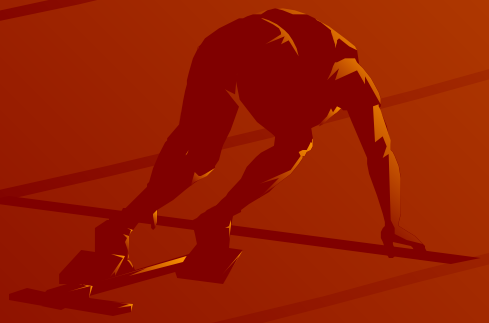

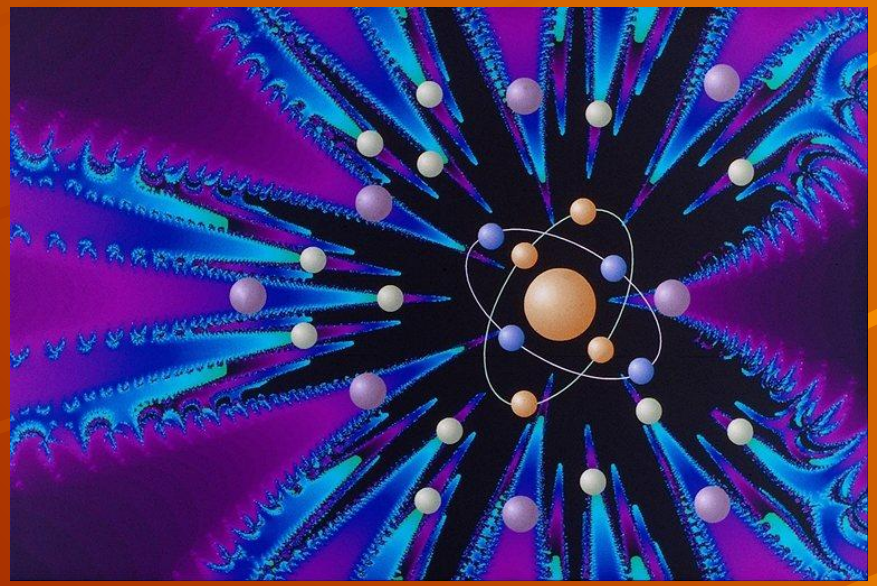

- . Из четырех одинаковых квадратов сложили прямоугольник. Чему равен периметр каждого квадрата, если периметр прямоугольника равен 60см.

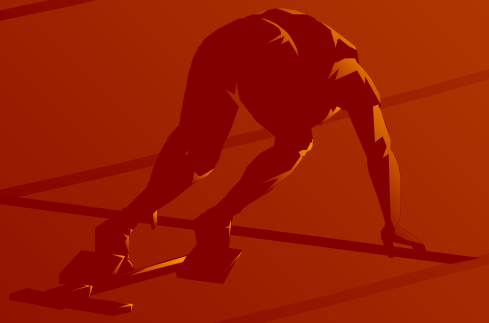

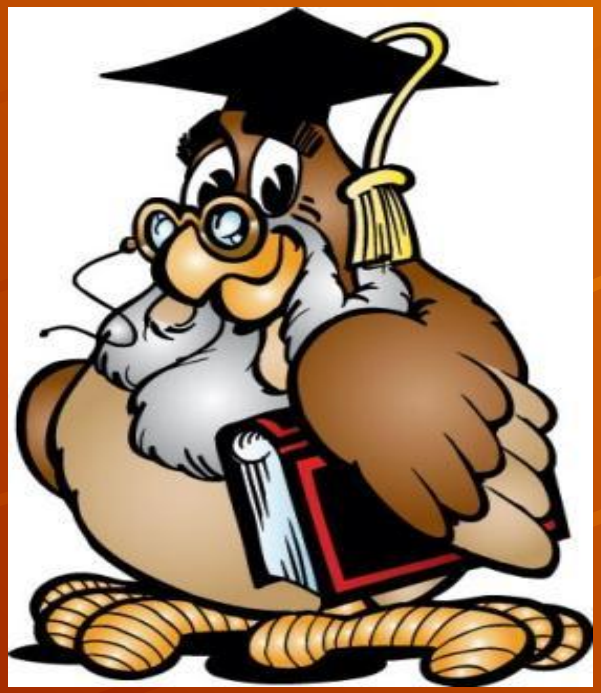

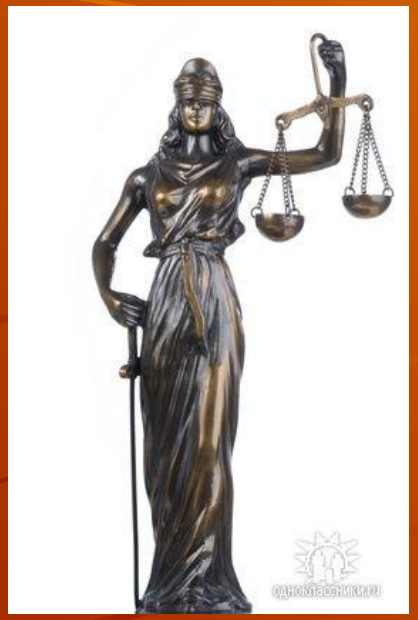

- Ответ: 24

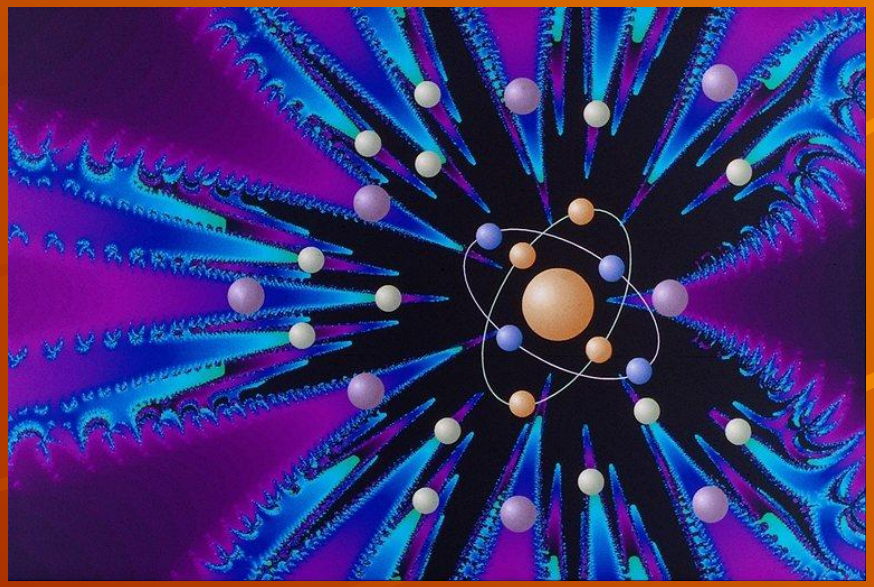

- Вдоль линии электропередач врыты столбы на расстоянии 200м друг от друга. Чему равно расстояние между крайними столбами, если всего столбов 23?

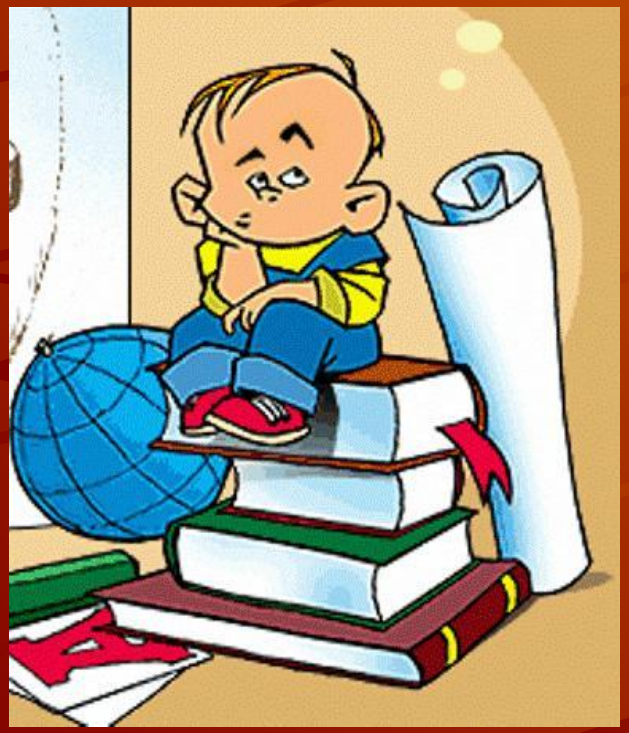

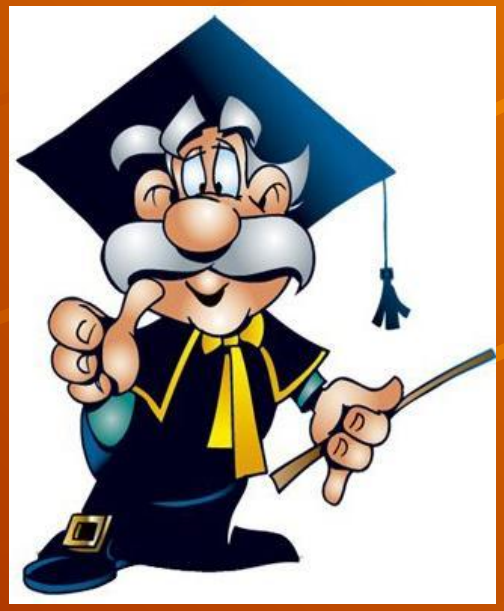

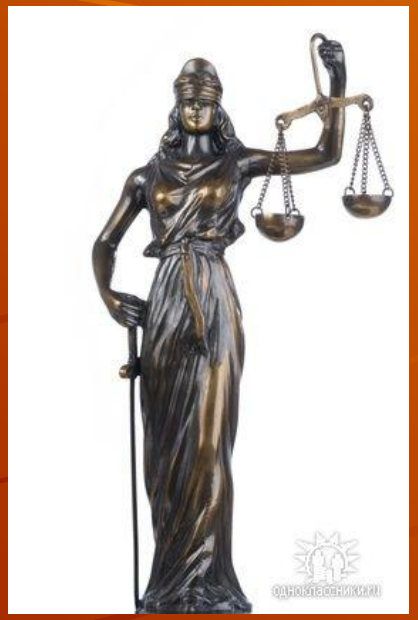

- Ответ: 4400

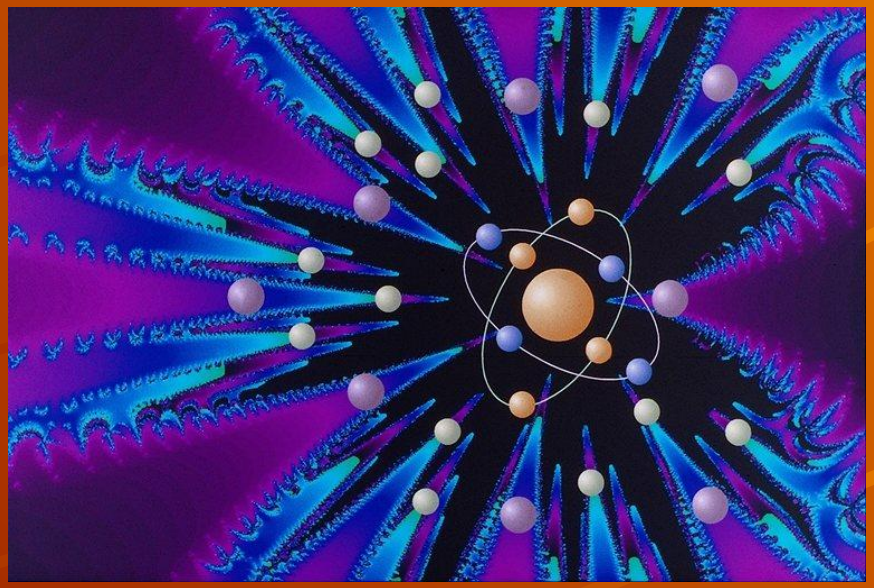

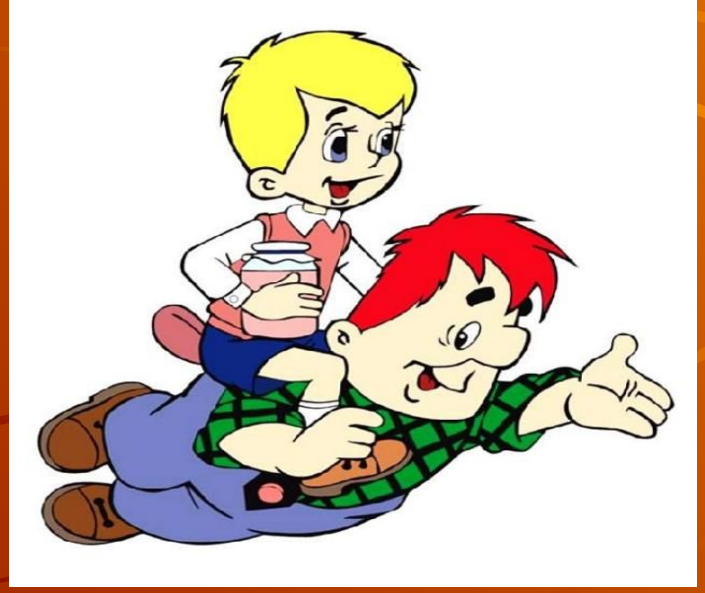

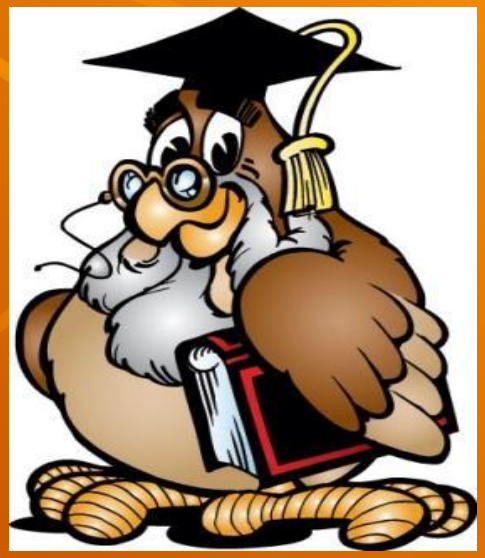

- Малыш может съесть банку варенья за 30 минут, а Карлсон – в 5 раз быстрее. За сколько времени они съедят такую банку варенья, если начнут есть ее со своей обычной скоростью вместе?

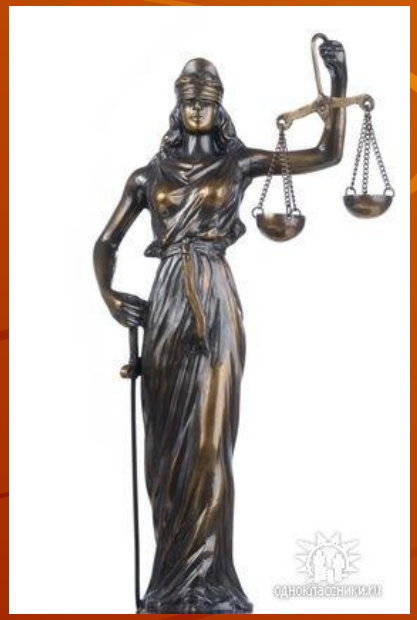

- Ответ: 5 мин

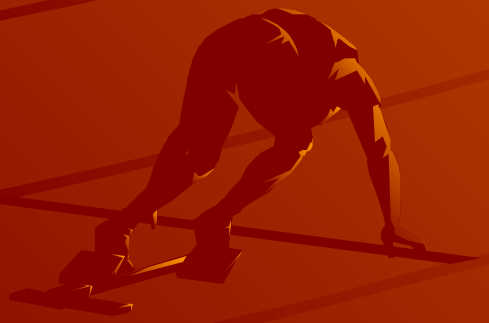

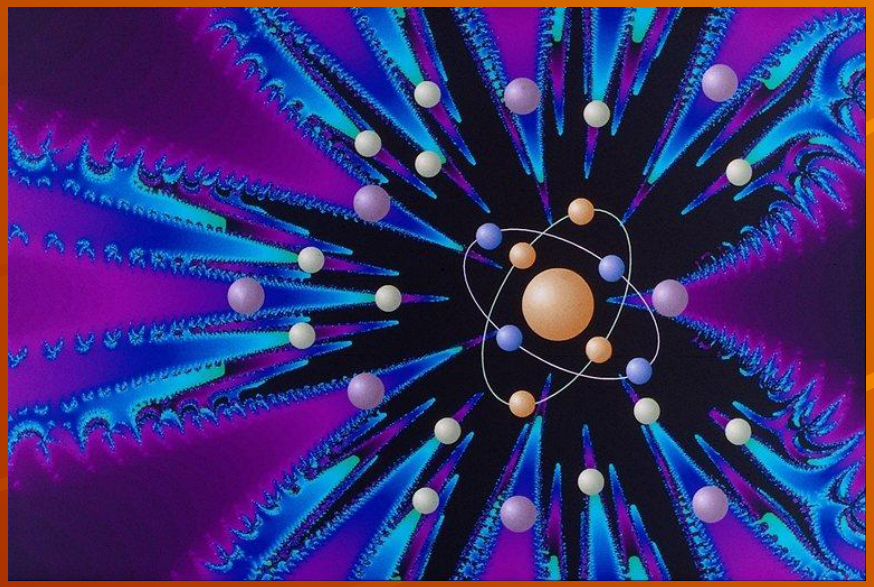

- В классе 35 учеников. Из них: 20 школьников занимаются в математическом кружке, 11 в экологическом, 10 ребят не посещают эти кружки. Сколько экологов увлекается математикой?

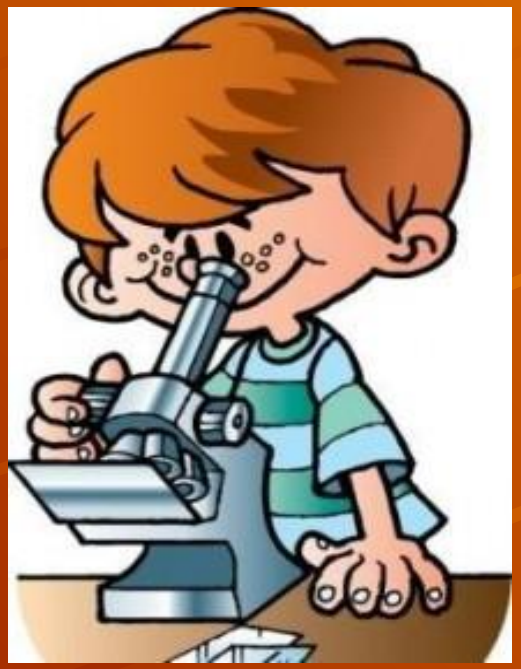

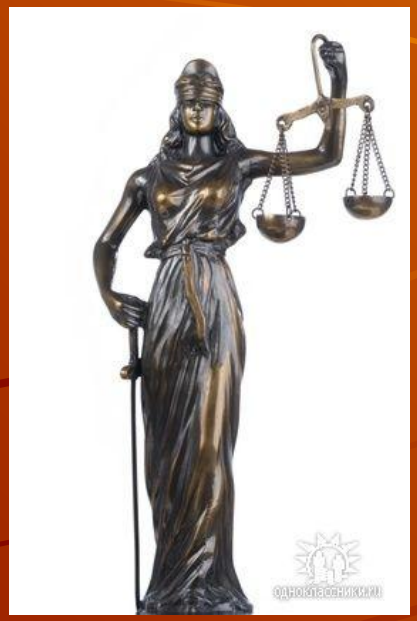

- Ответ: 6

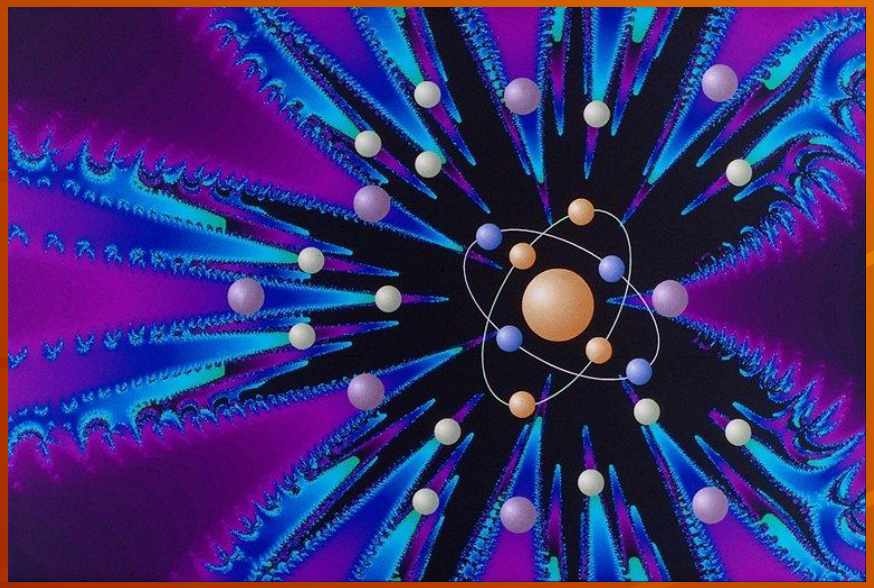

- Четверо играли в домино 4 часа. Сколько часов играл каждый?

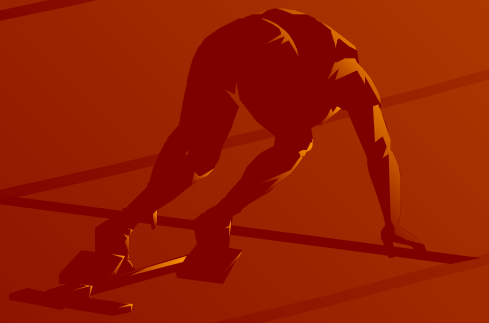

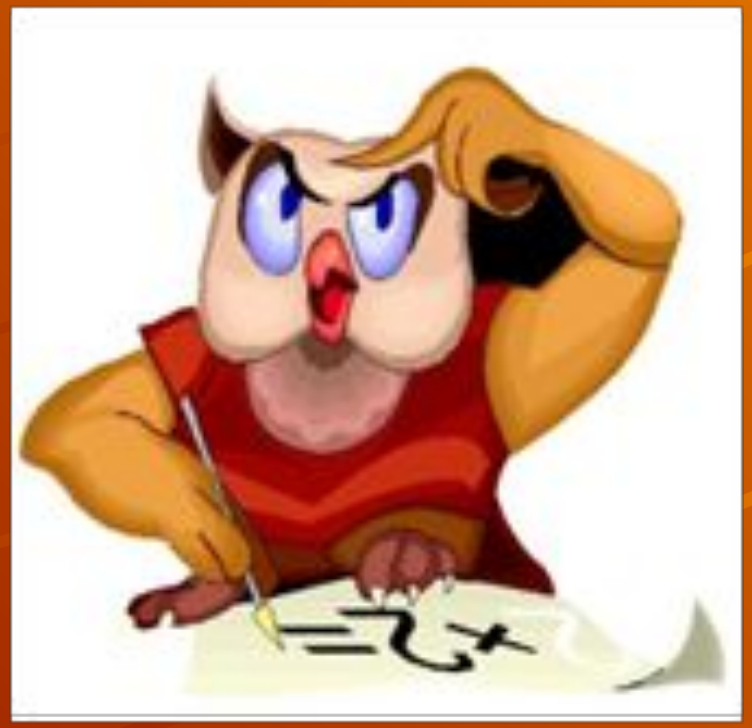

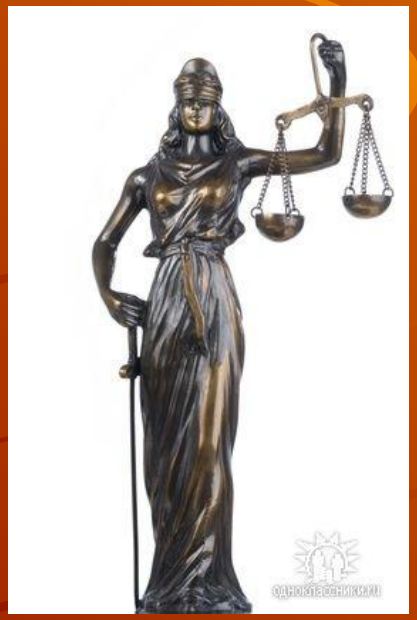

- Ответ: 4

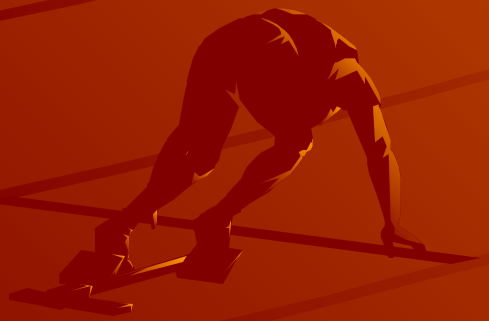

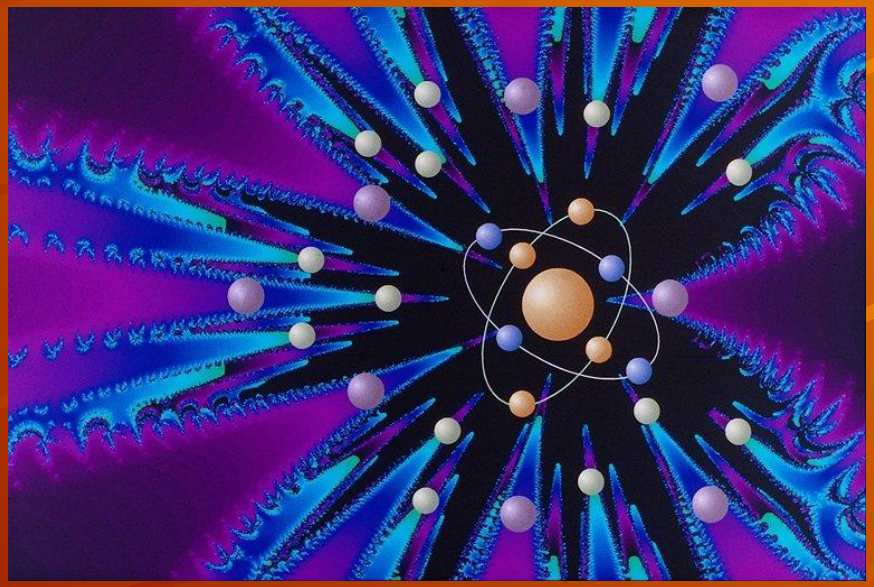

- Одно яйцо варят 4 минуты. Сколько минут надо варить 6 яиц?

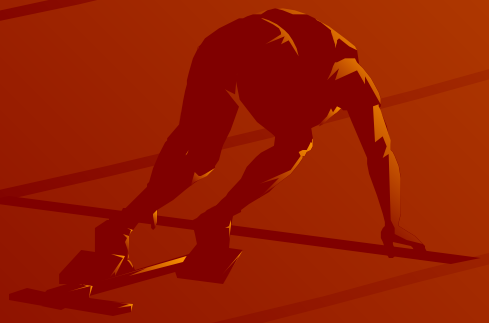

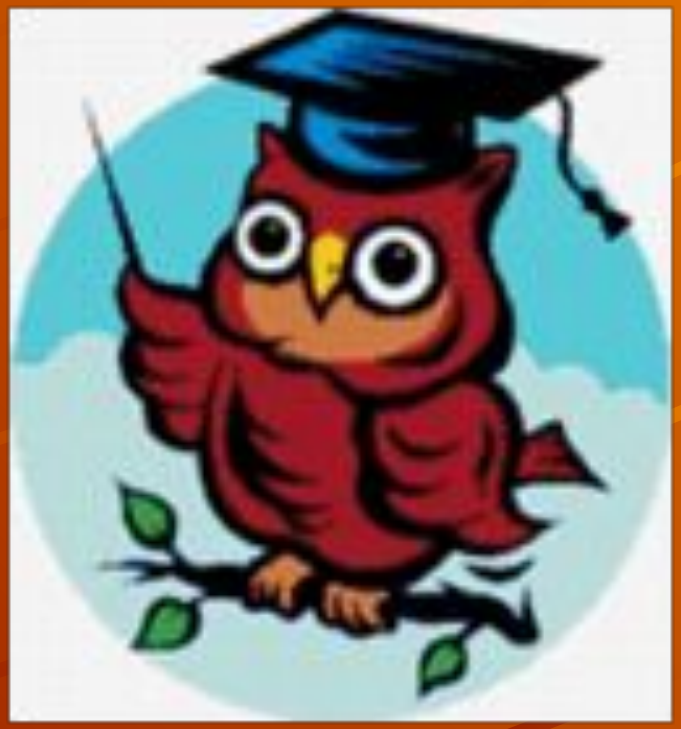

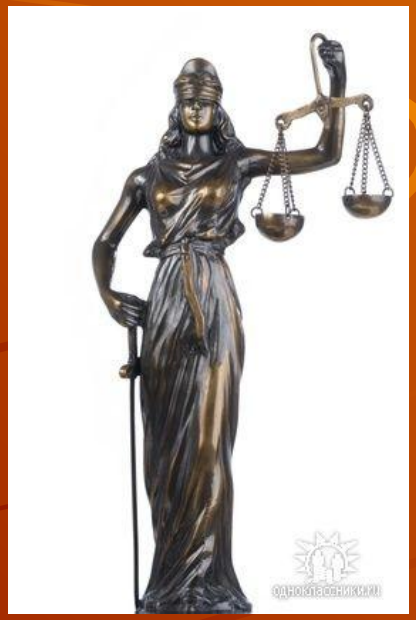

- Ответ: 4 мин

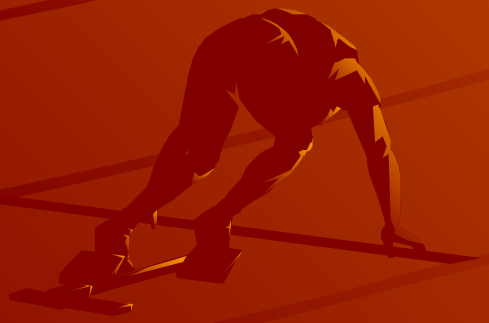

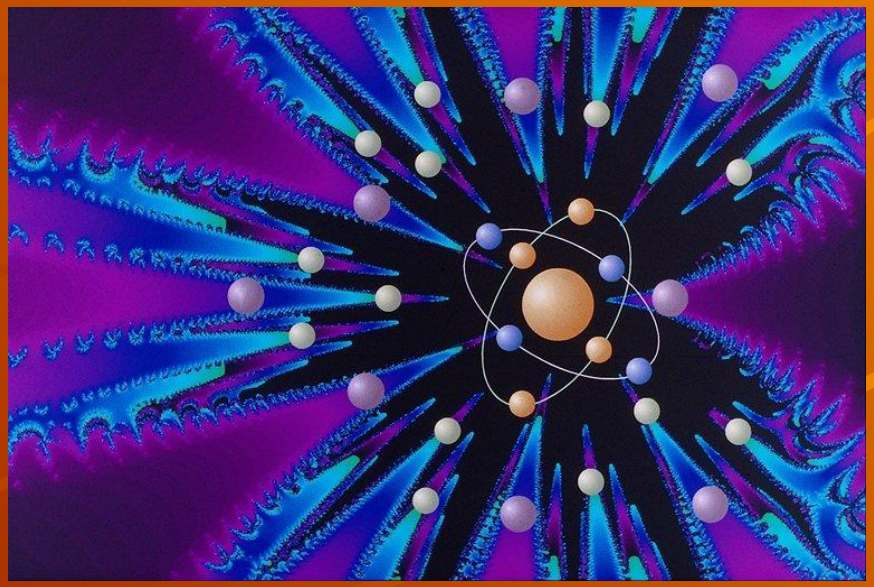

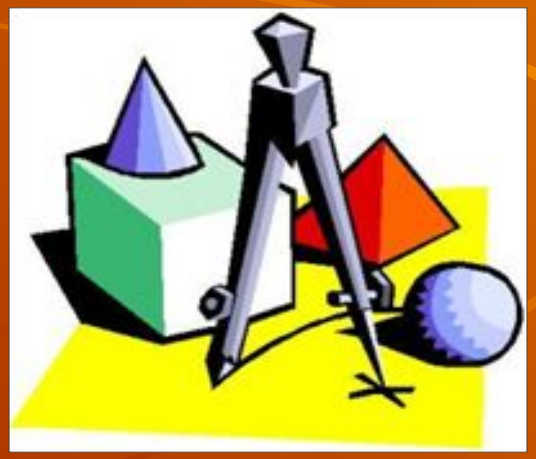

- От стола отпилили угол. Сколько углов осталось?

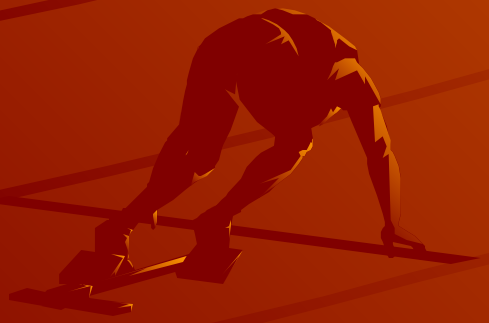

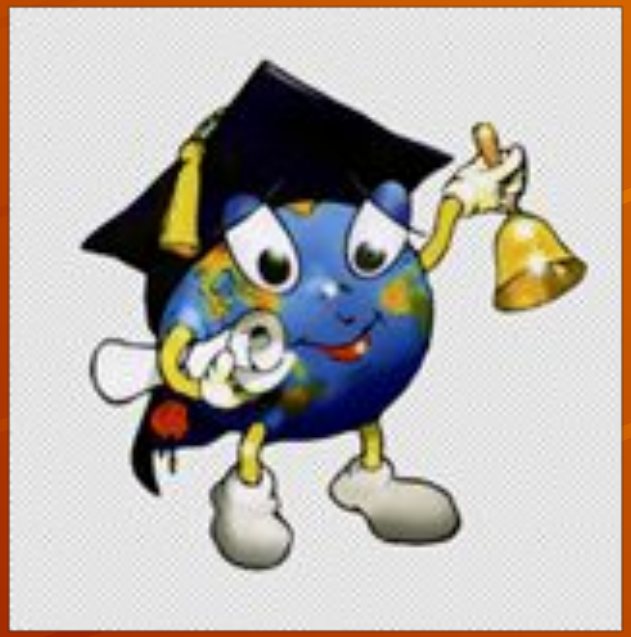

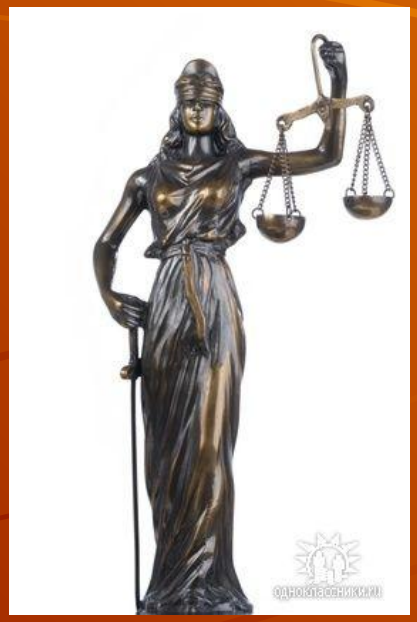

- Ответ: 5

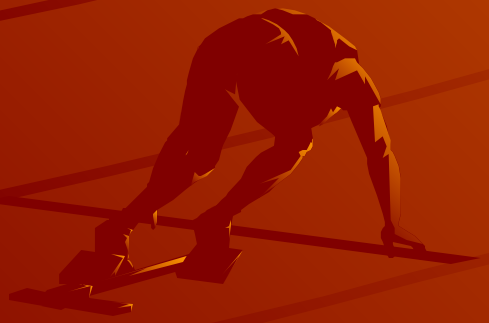

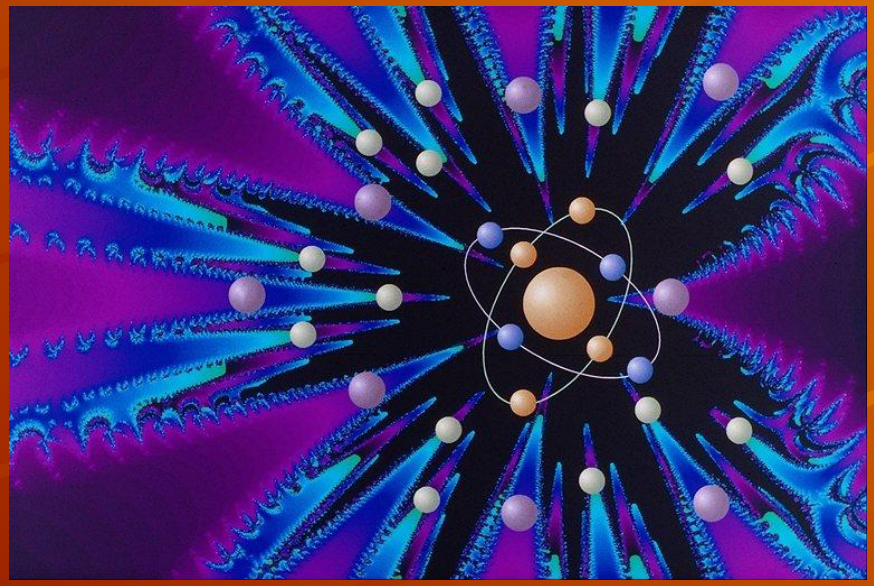

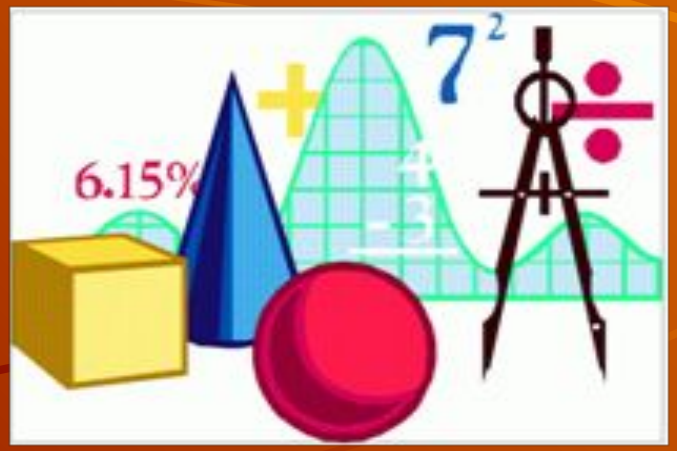

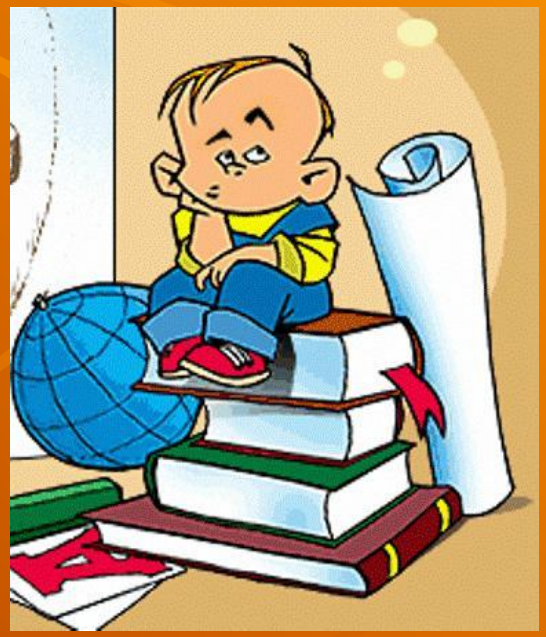

- Отгадай загадку:
  Лежали конфетки в кучке.
  Две матери, две дочки
  Да бабушка с внучкой
  Взяли конфет по штучке,
  И не стало этой кучки.
  Сколько конфет было в кучке?

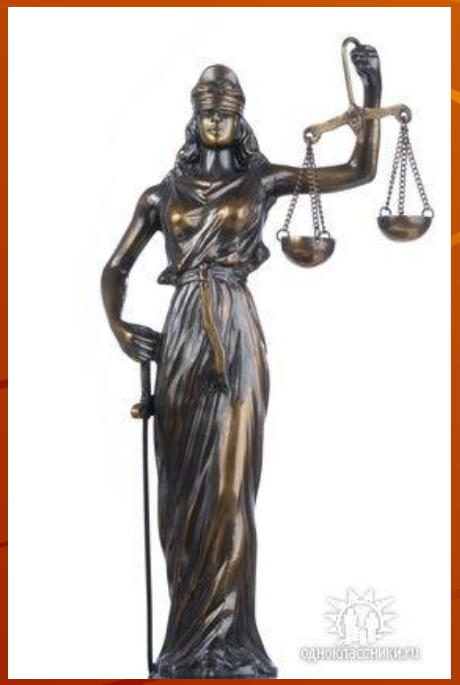

- Ответ: 3

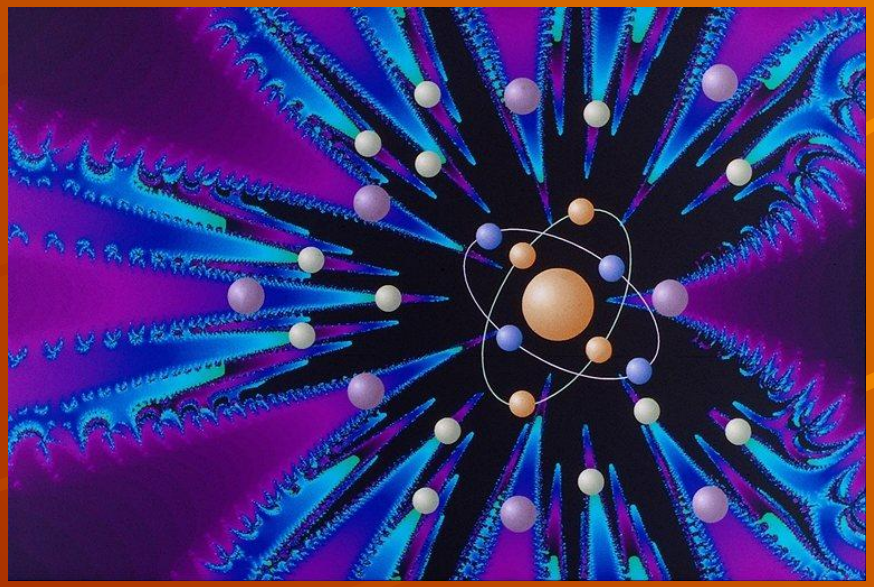

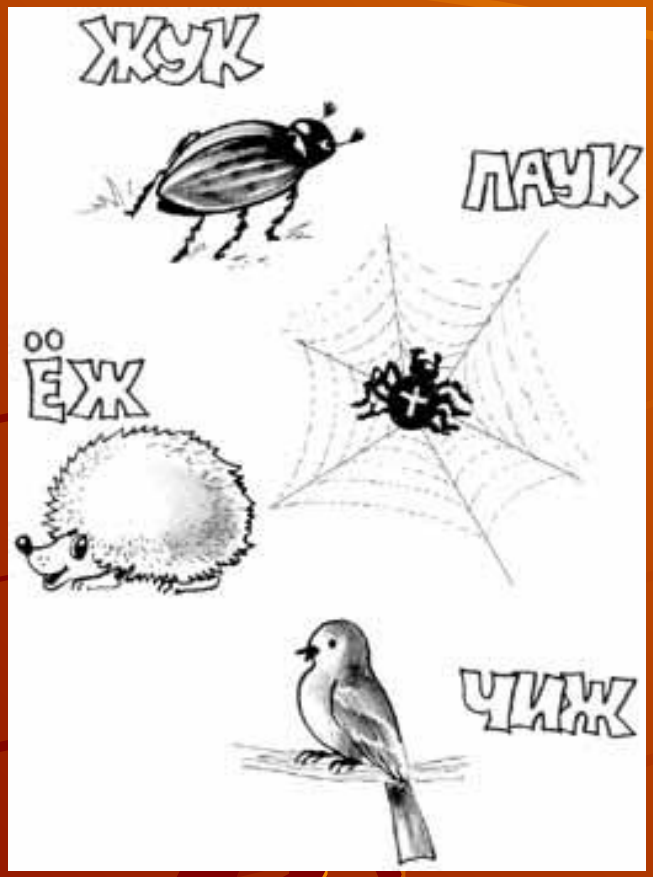

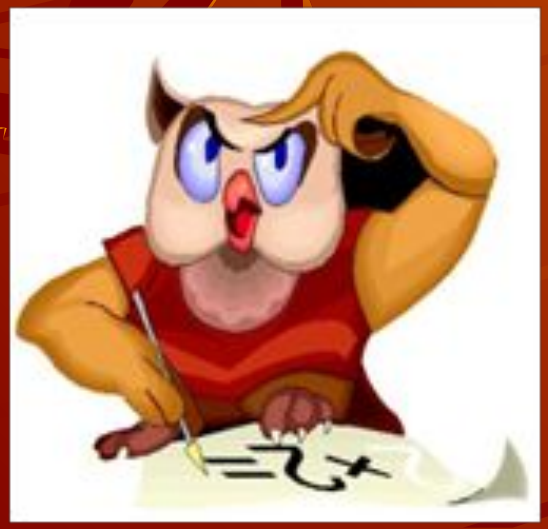

У меня в одной коробке 3 жука,
А в другой имею я 3 паука.
В уголке шуршат бумагой 2 ежа,
А в двух клетках распевают 2 чижа.
Кто, ребята, сосчитать бы мне помог,
Сколько вместе все они имеют ног?

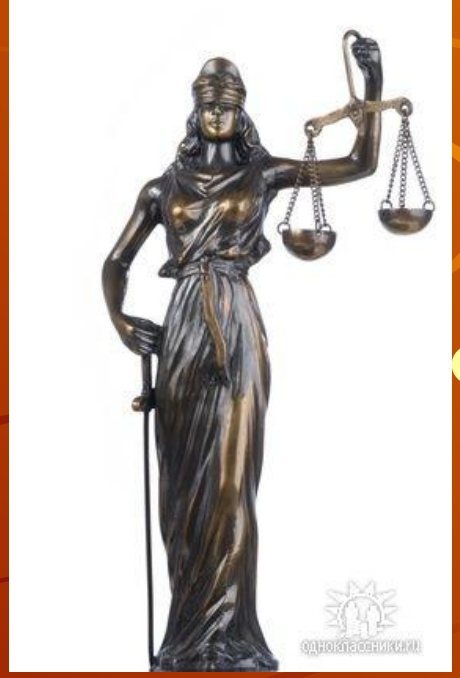

- Ответ: 54 ноги

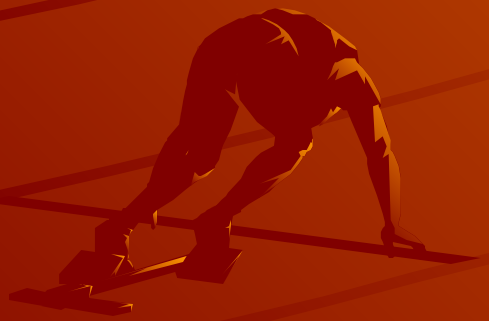

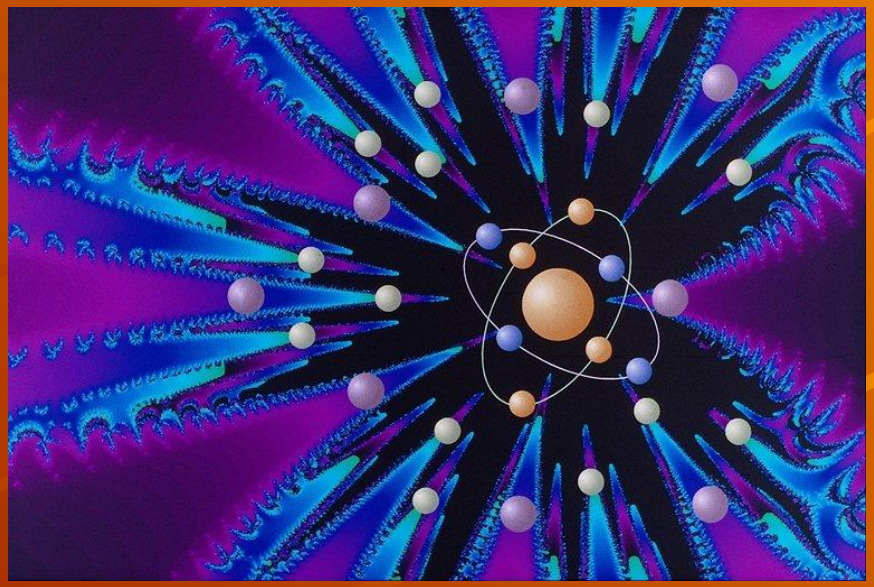

ПОБЕДИТЕЛЯ

ПОЗДРАВЛЯЕМ!

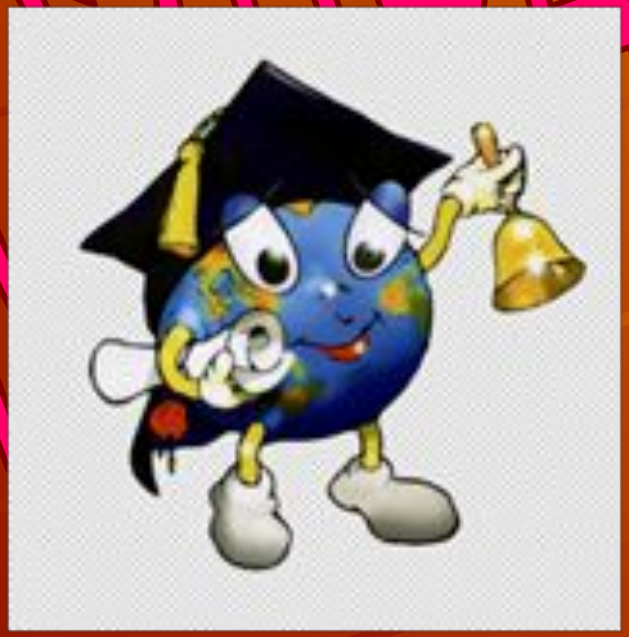

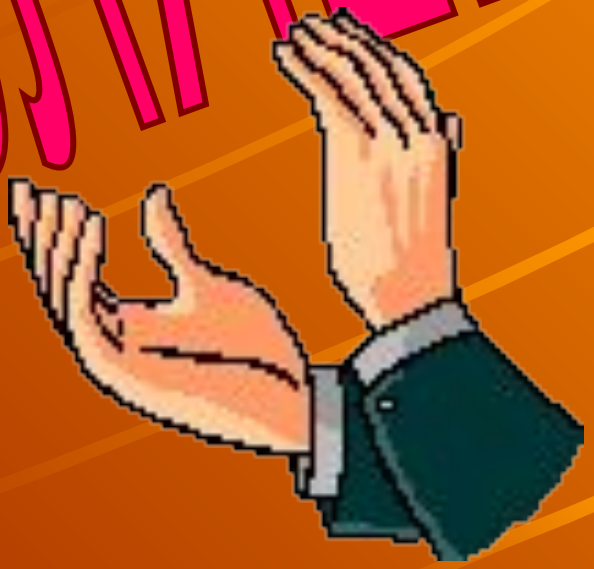