Урок математики

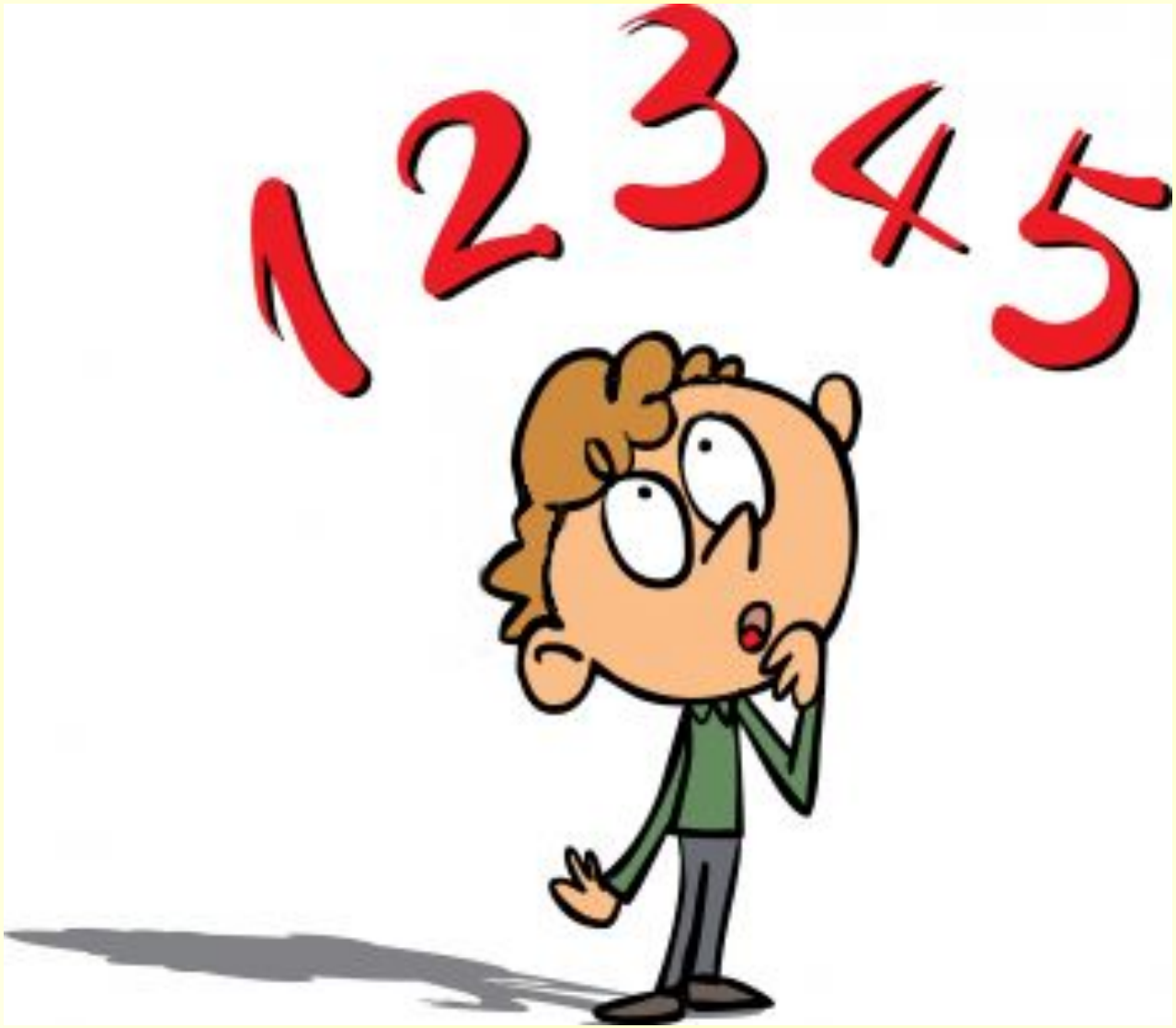

УСТНЫЙ СЧЁТ

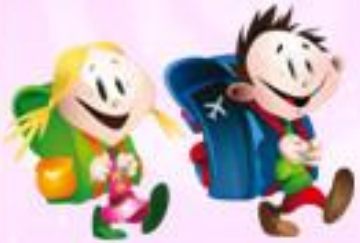

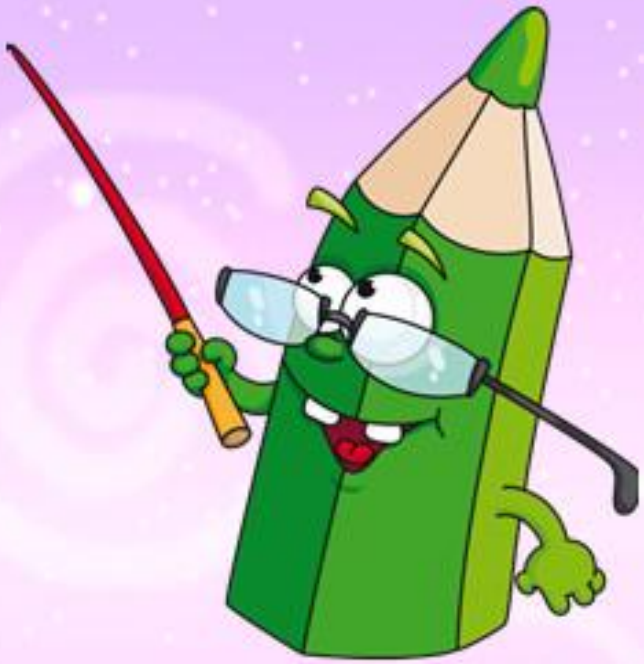

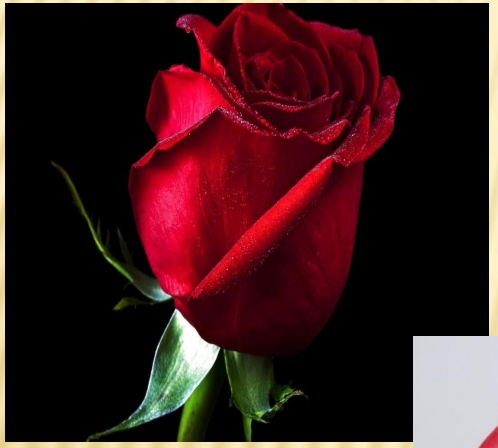

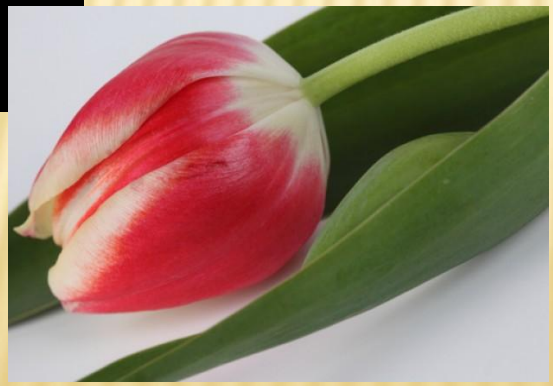

Длина лепестка розы 6 см, а лепестка тюльпана- 8 см.

На сколько см лепесток тюльпана длиннее

$$8 - 6 = 2 \text{ (см)}$$

на 2 см

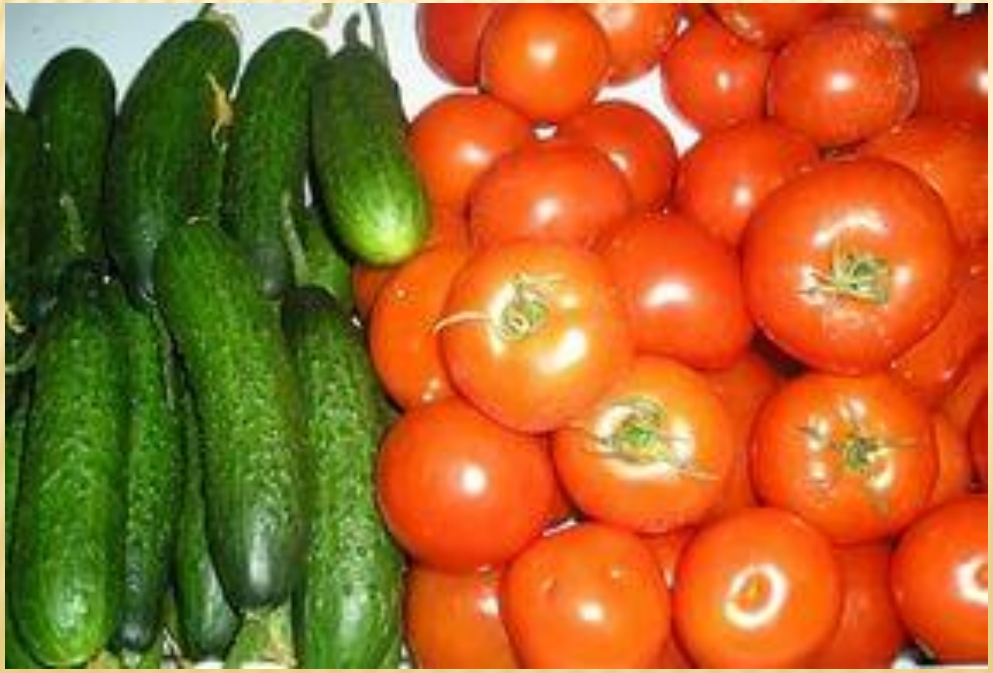

Для приготовления салата купили 7кг огурцов , а помидоров на 3 кг меньше. Сколько кг весит вся покупка?

$$7 - 3 + 7 = 11 \text{ (кг)}$$

11кг

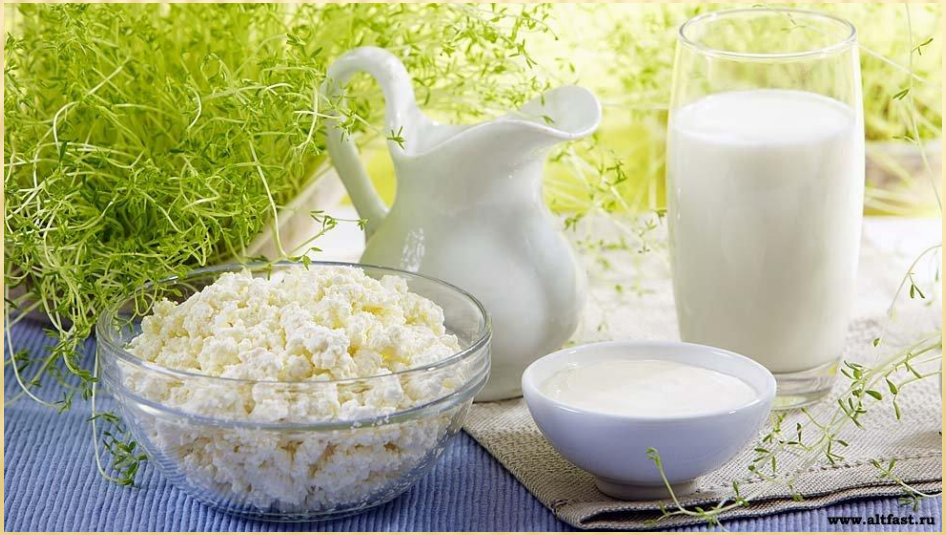

В бидоне было 15 л молока, когда из части молока приготовили творог, осталось 8 л. Сколько литров молока ушло на творог?

$$15-8=7(л)$$

7 л

ВЕЛИЧИНЫ

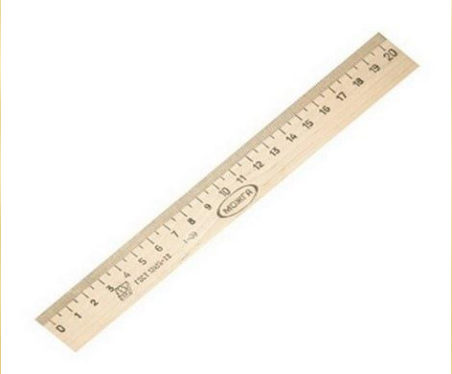

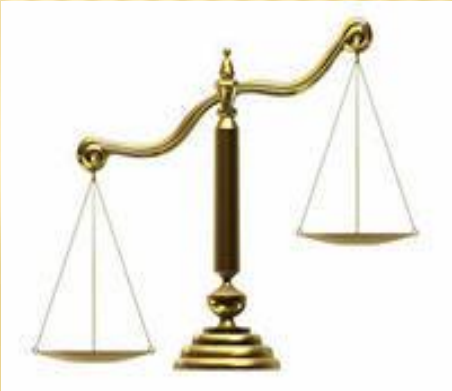

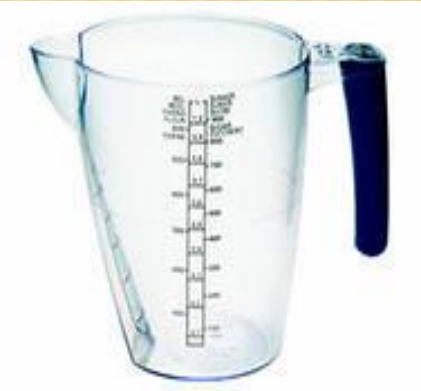

час. Делу - время, потехе - а

Делу -время, а потехе –

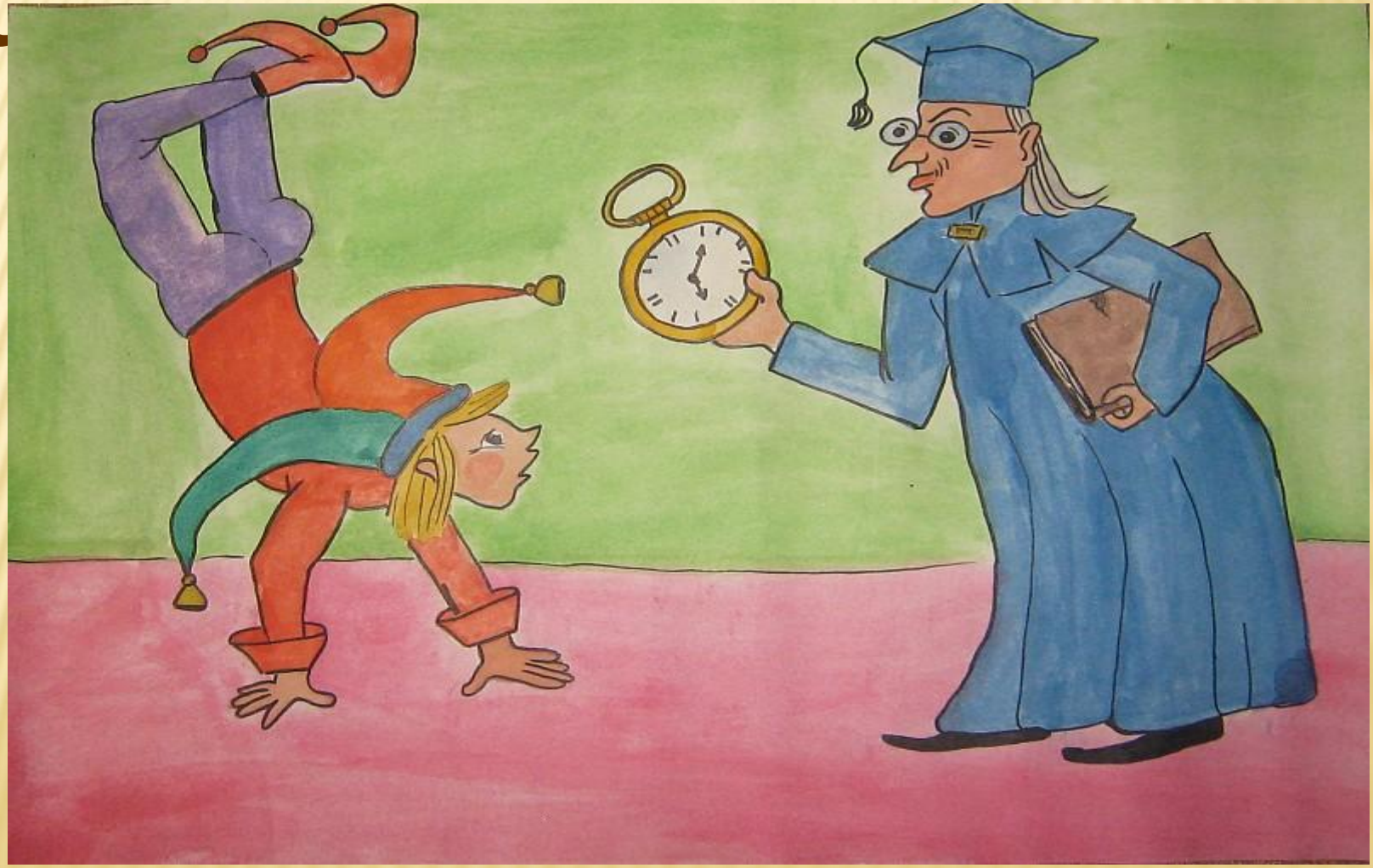

СОЛНЕЧНЫЕ ЧАСЫ

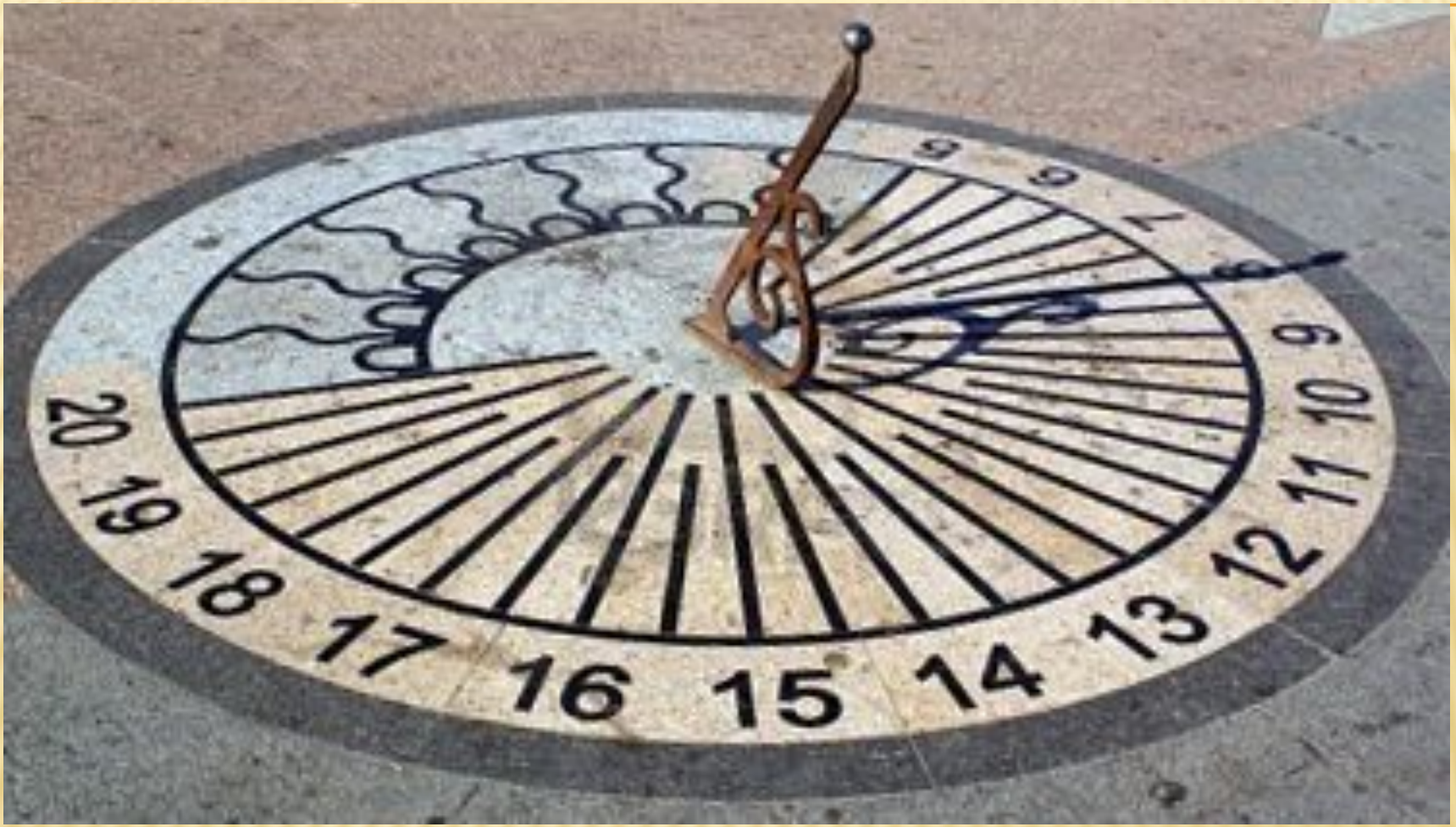

ВОДЯНЫЕ ЧАСЫ

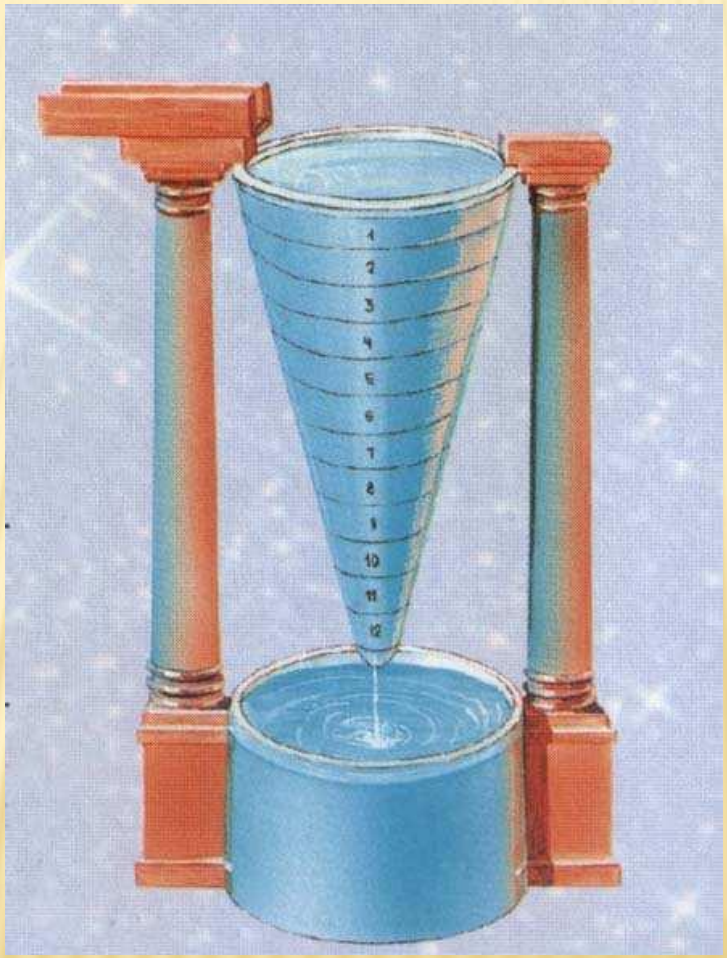

ПЕСОЧНЫЕ ЧАСЫ

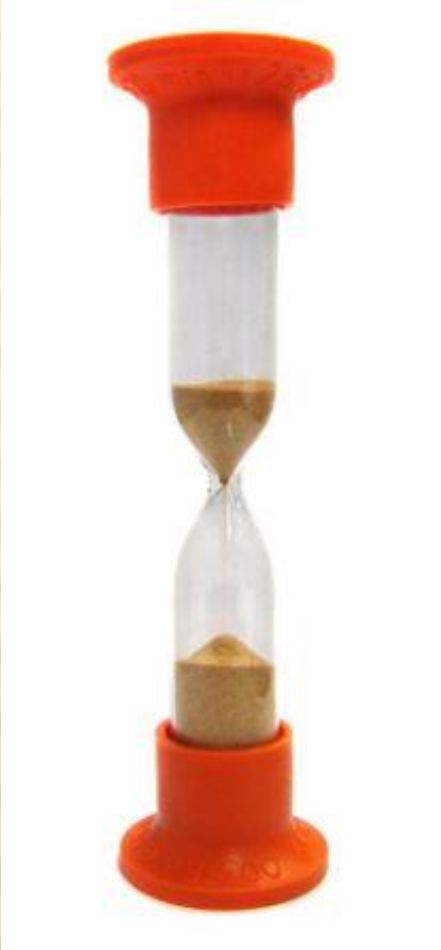

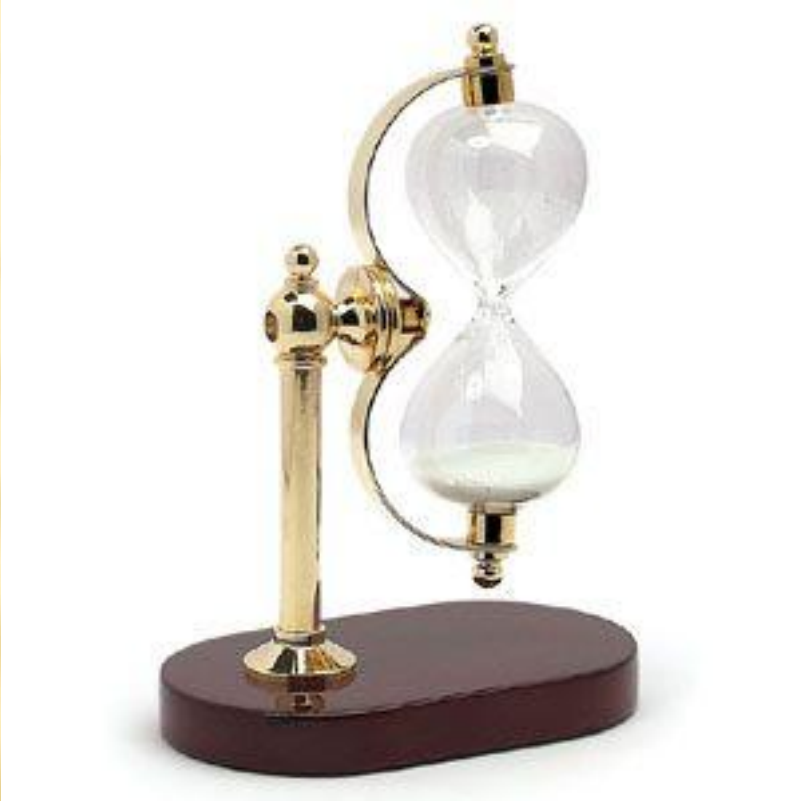

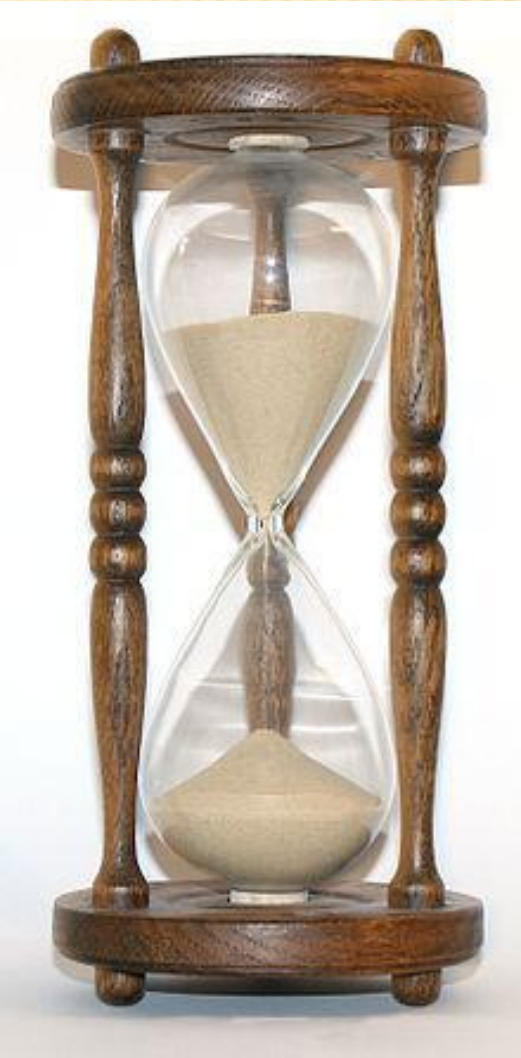

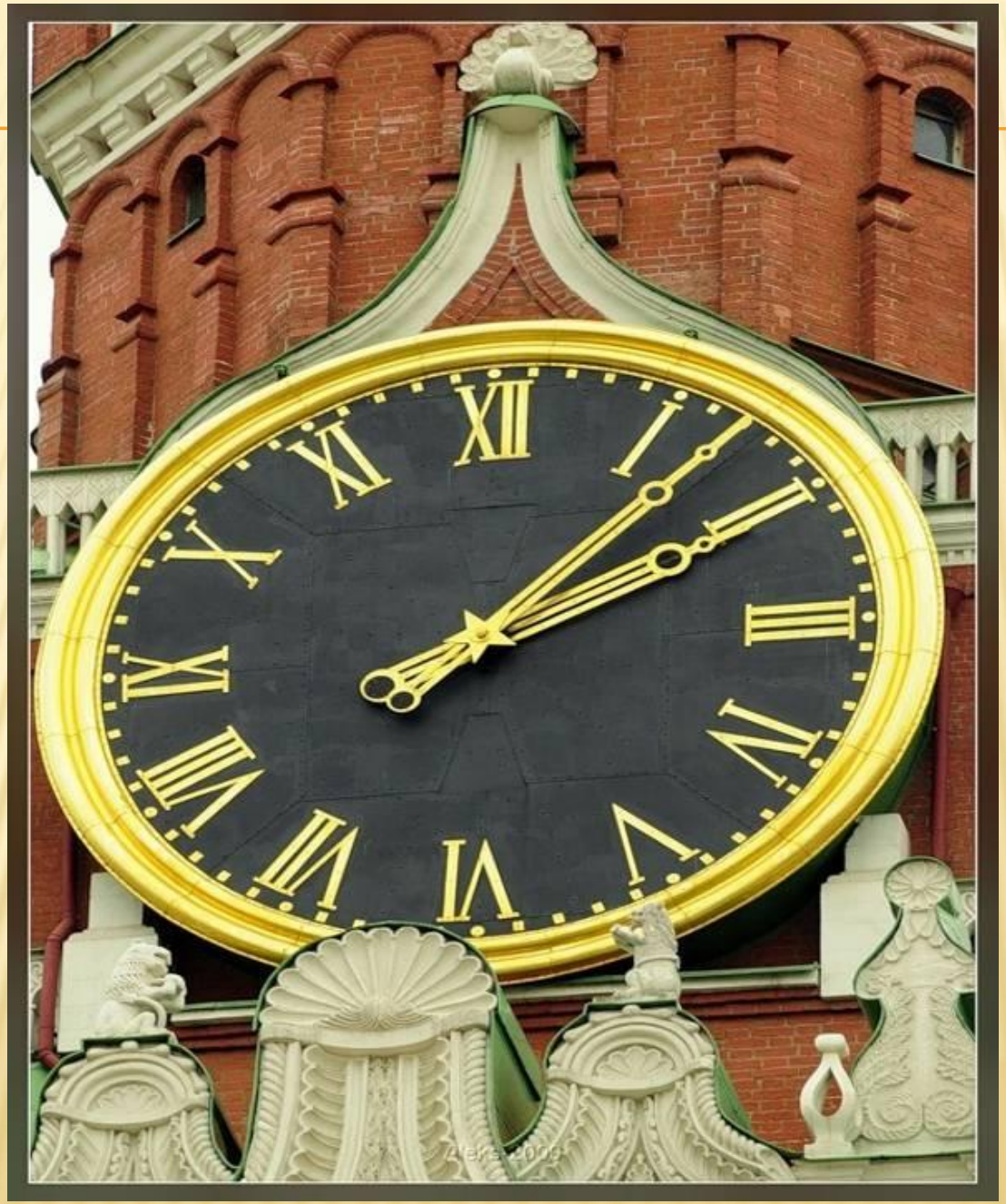

СЕКУНДНАЯ СТРЕЛКА

Часовая стрелка

Минутная стрелка

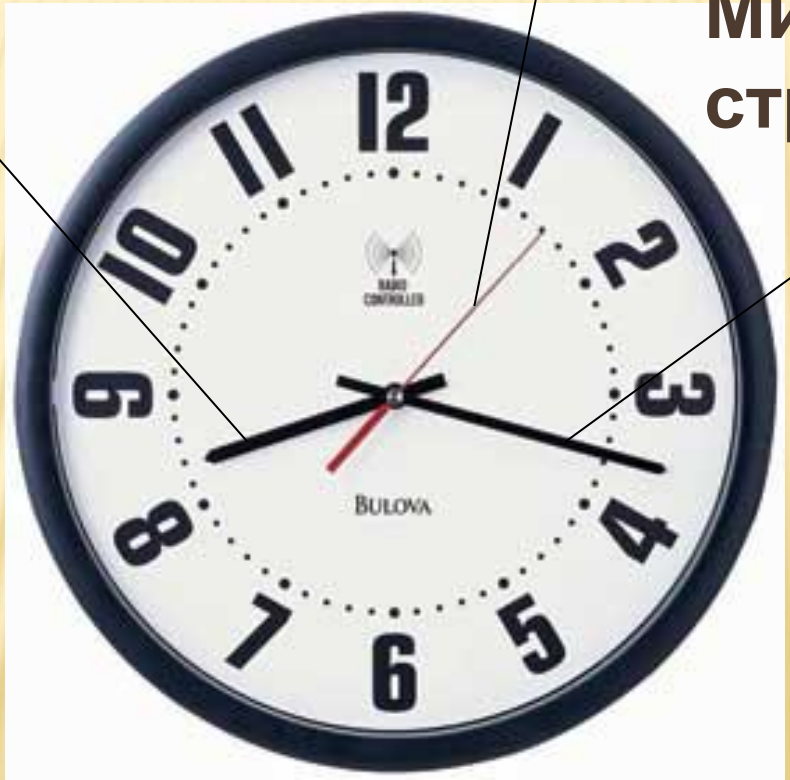

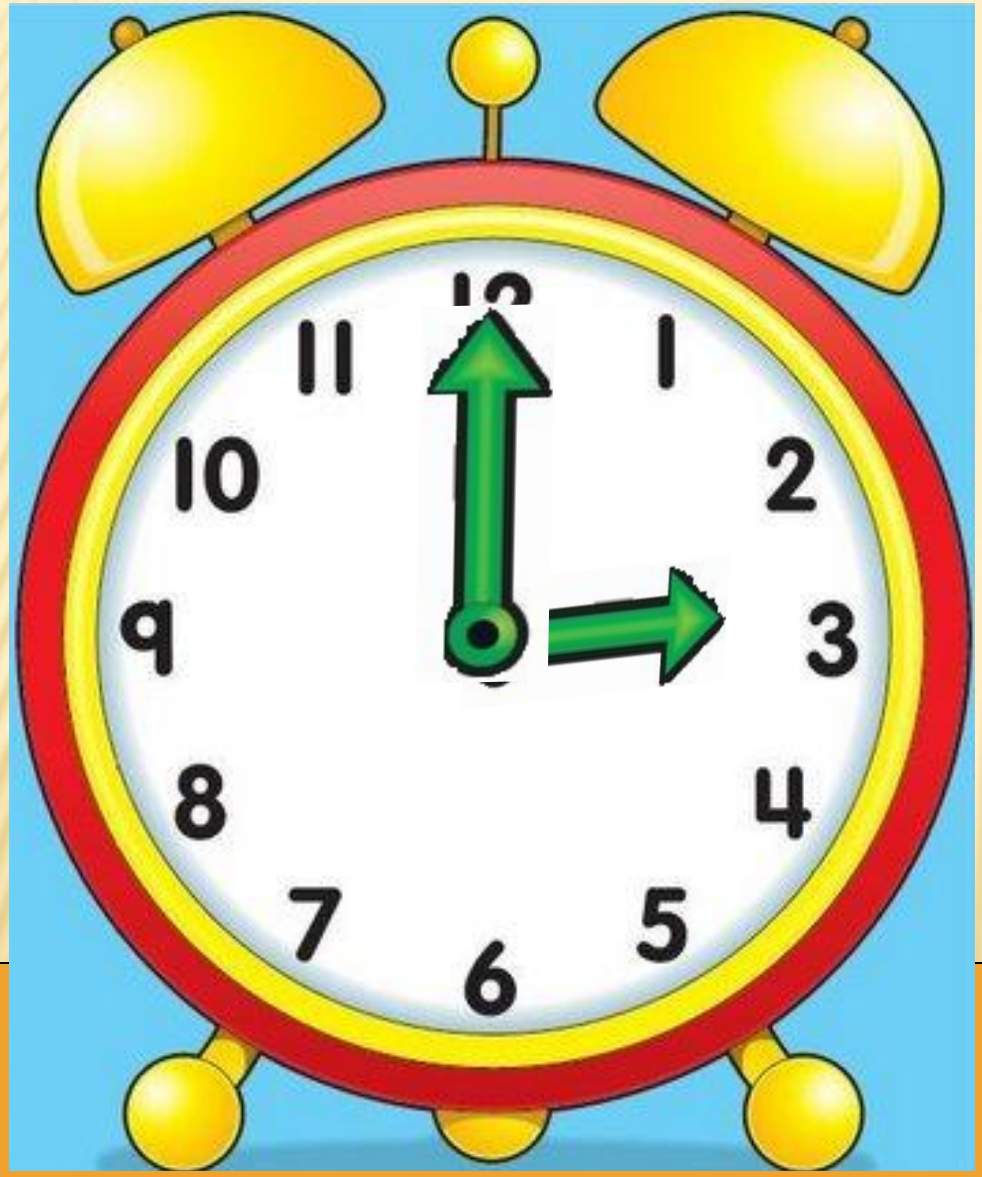

Минутная стрелка от цифры до цифры проходит за 5 минут

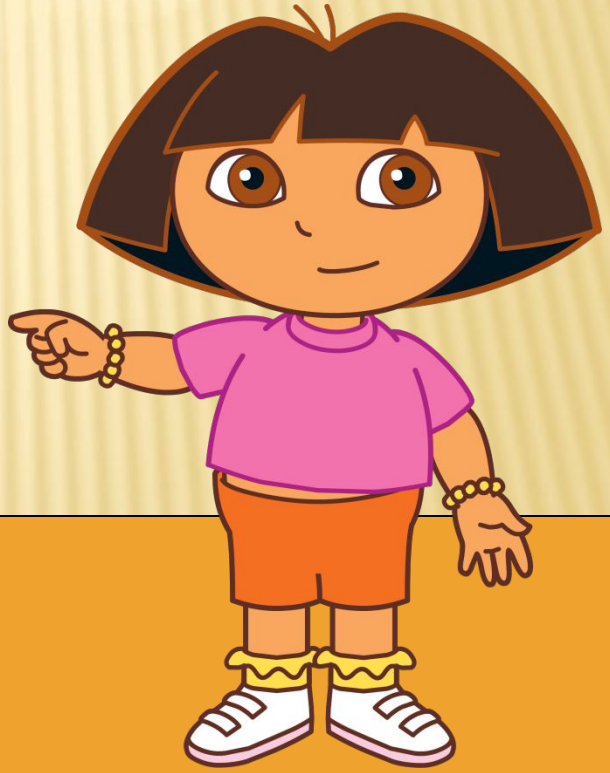

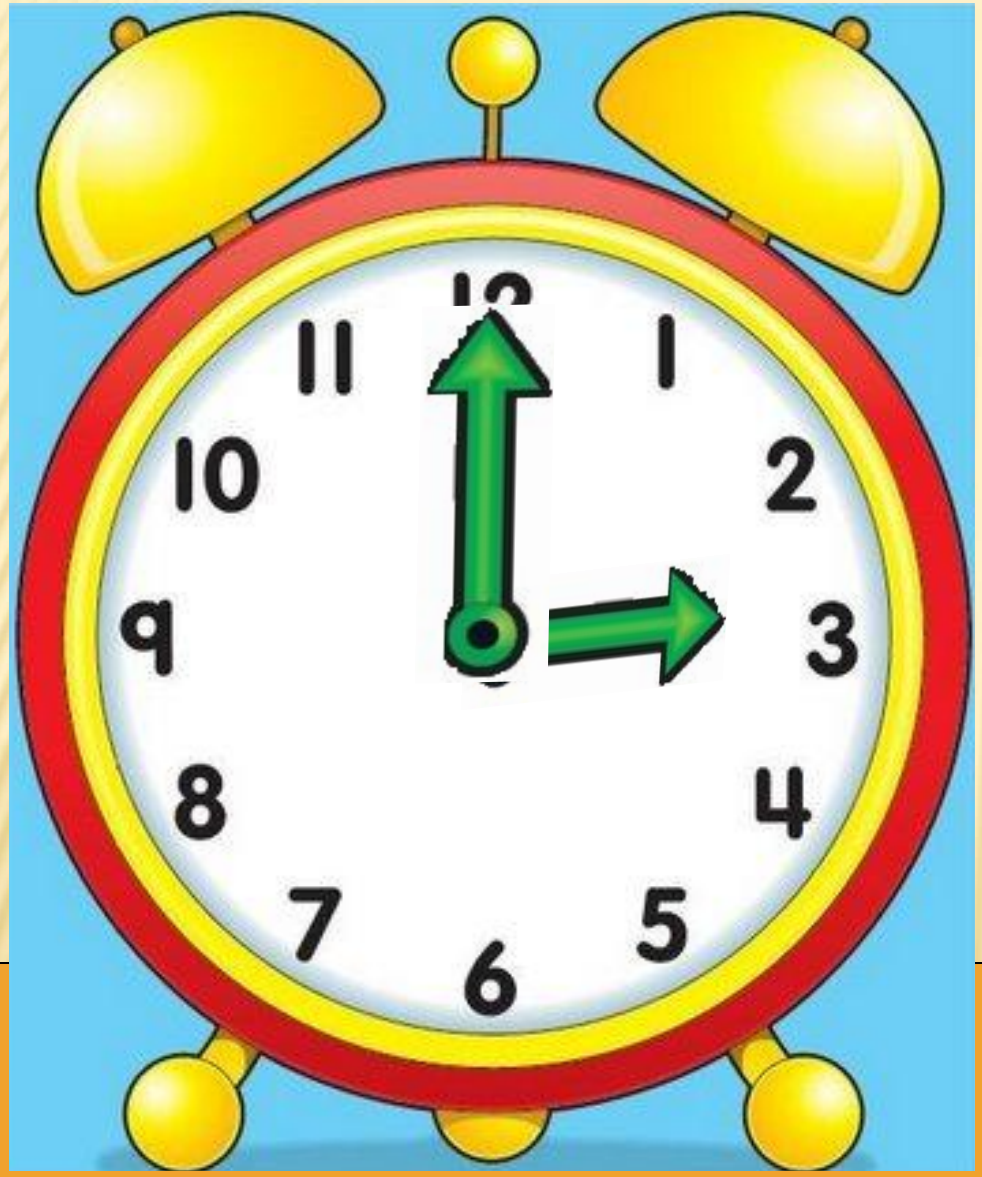

Минутная стрелка делает полный оборот

за 60 минут

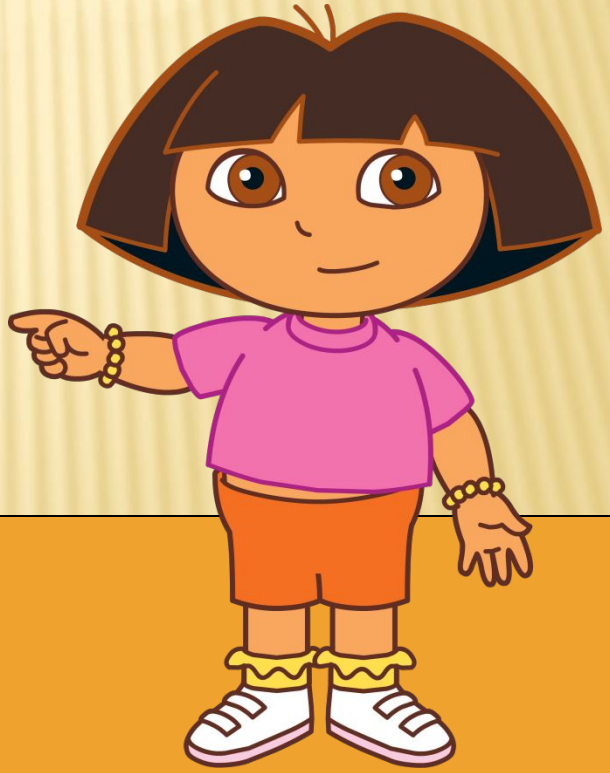

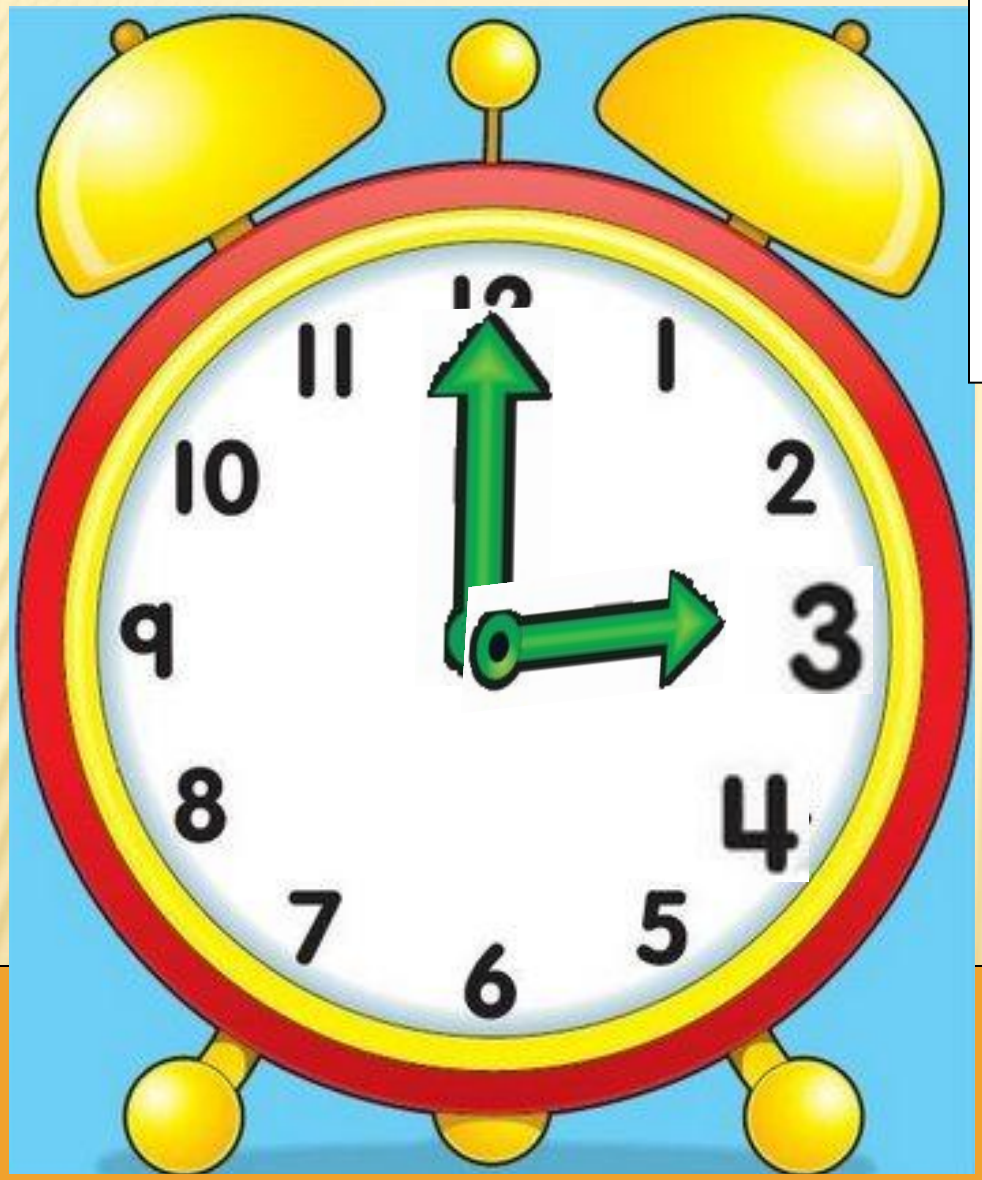

Часовая стрелка за 60 минут проходит расстояние от одной цифры до другой.

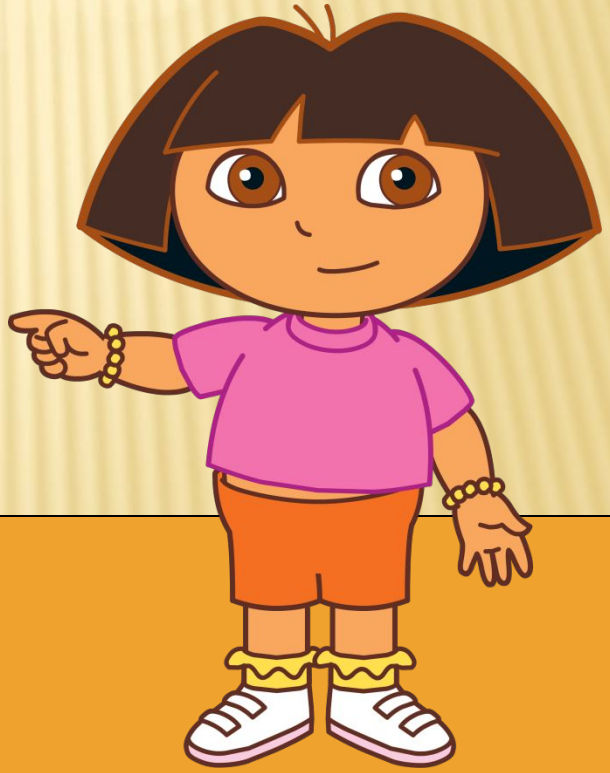

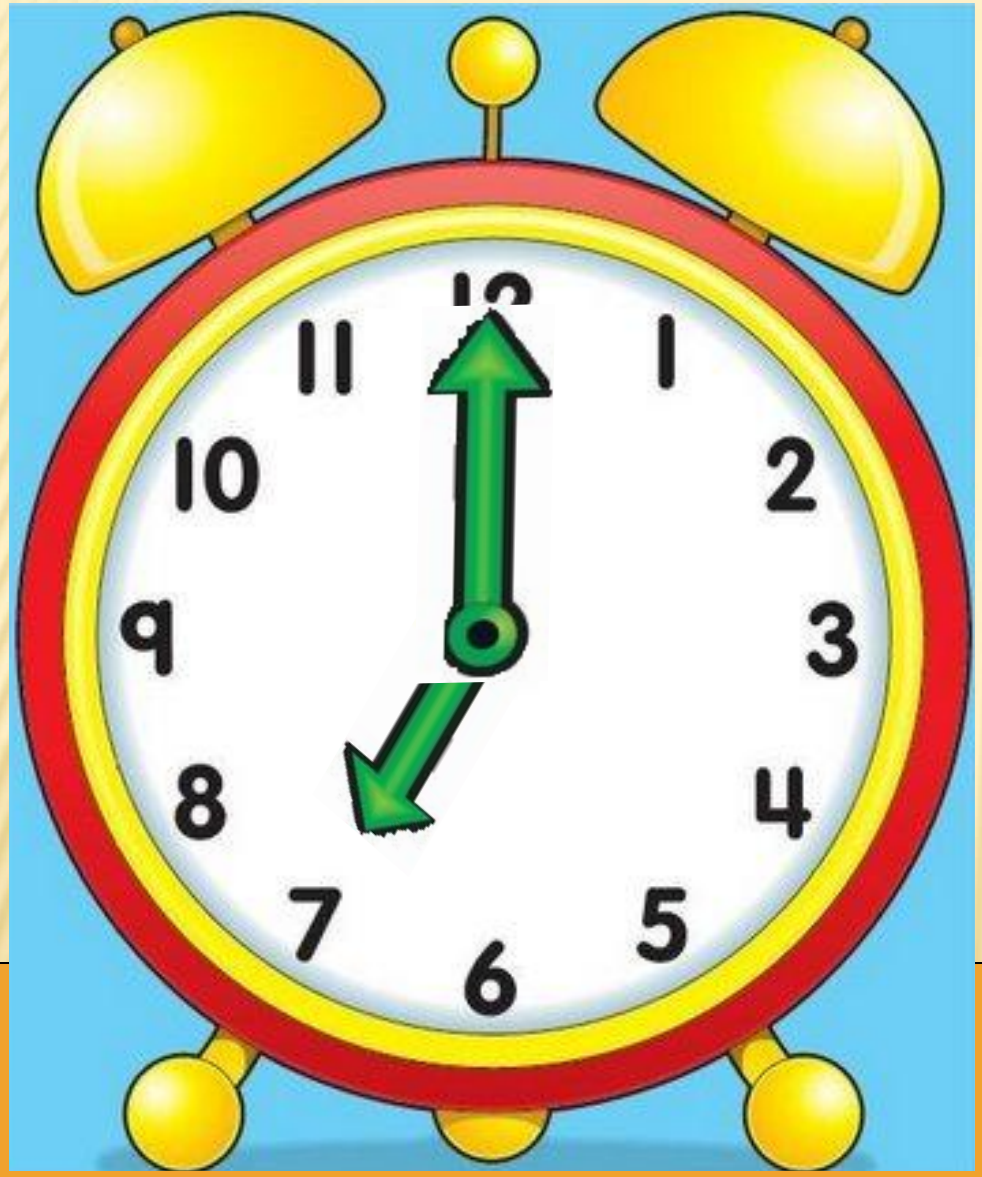

1 час = 60 мин

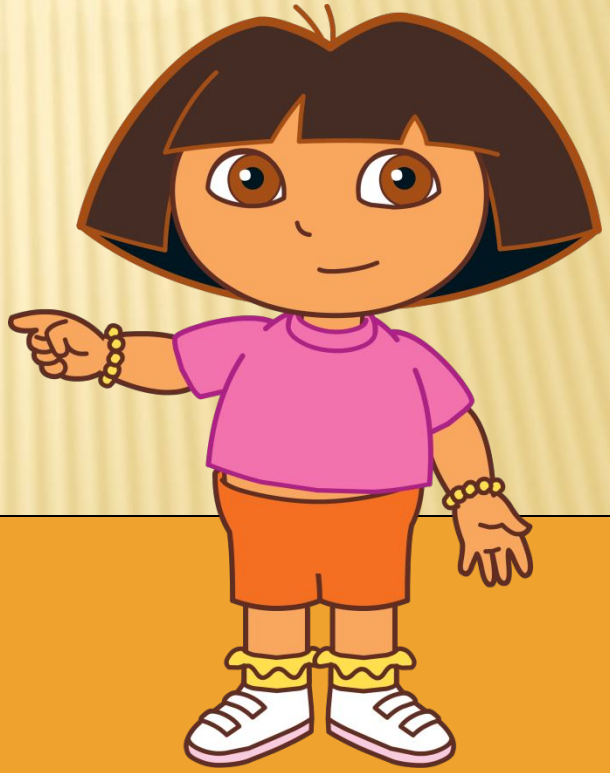

Определи время по часам.

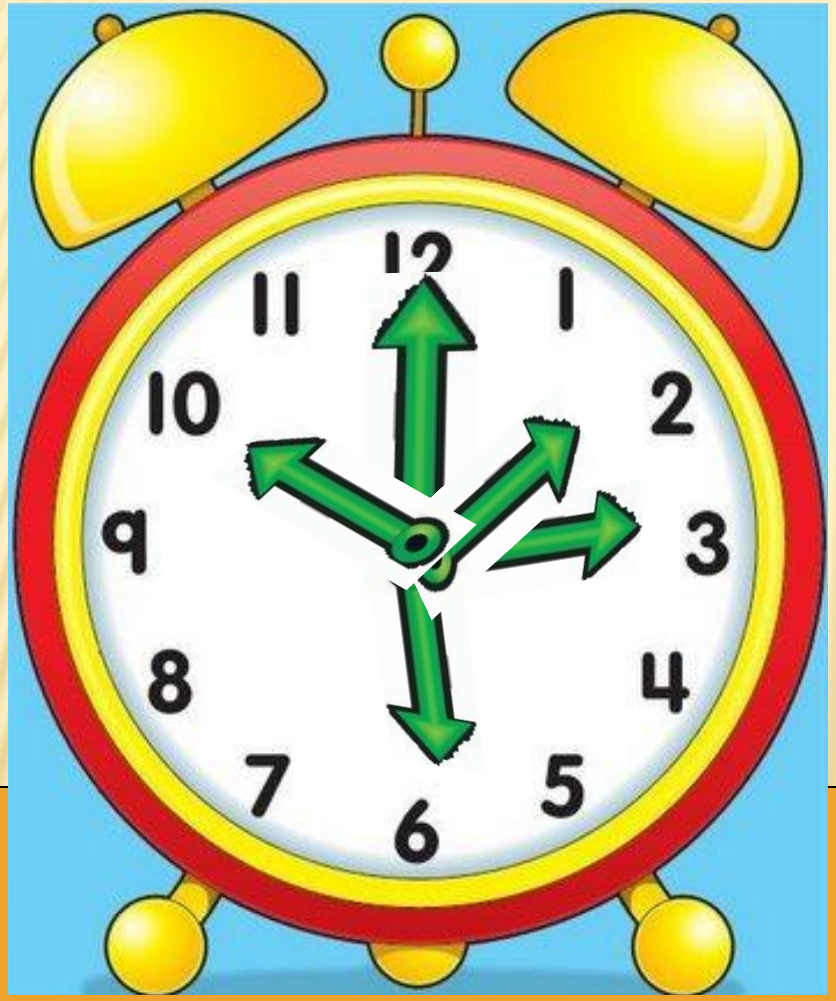

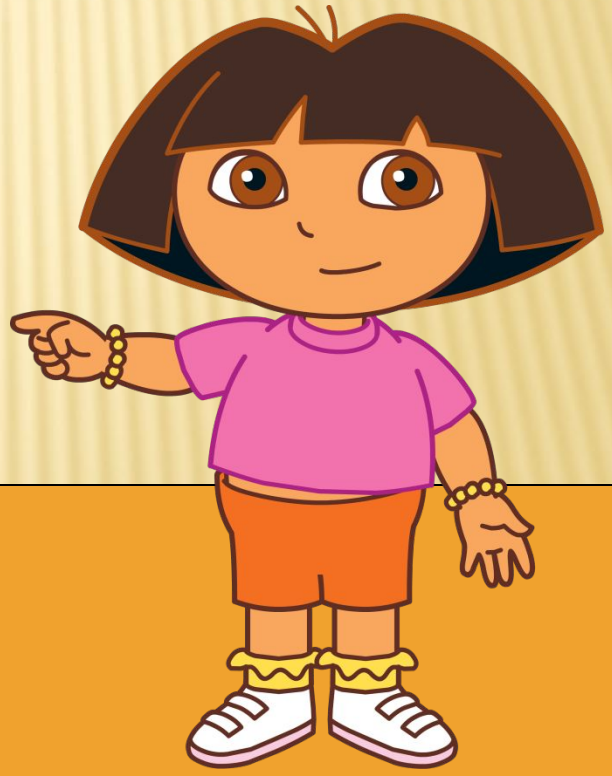

Определи время по часам.

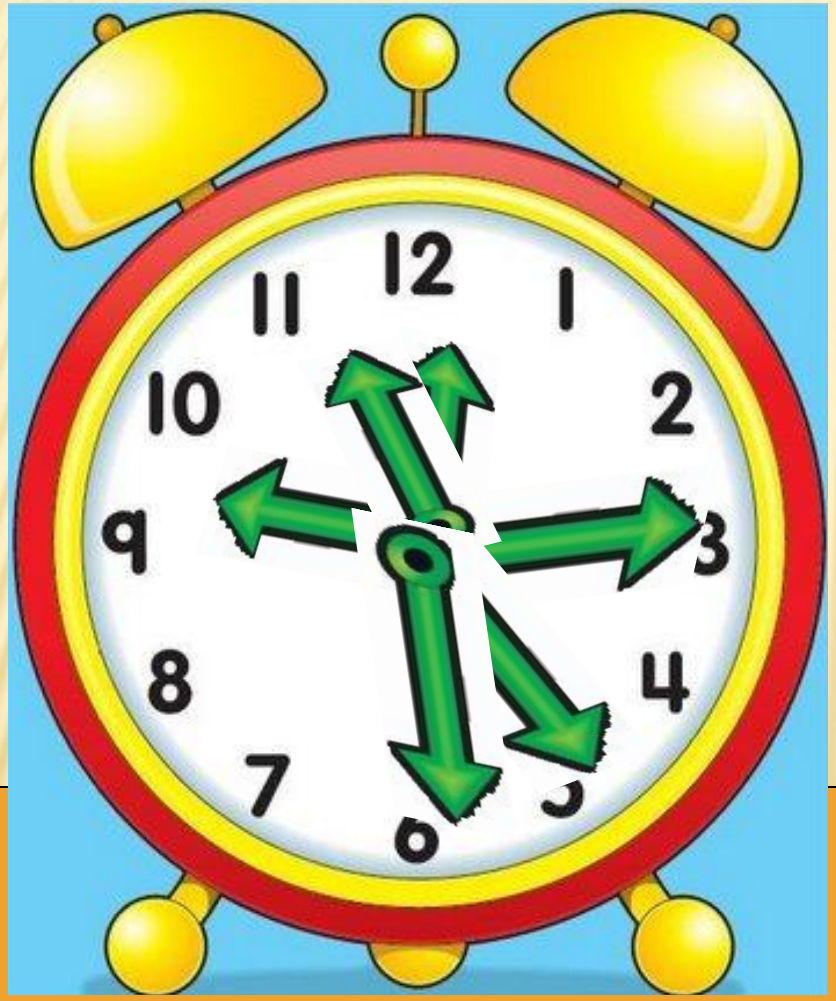

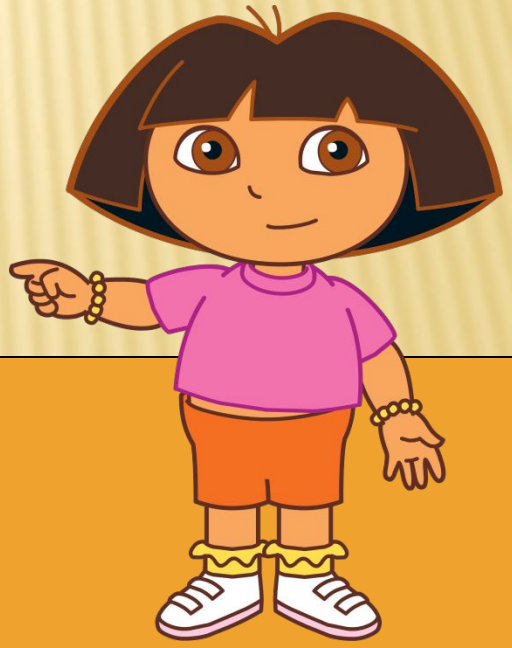

30 минут -
не говорят.
Говорят: половина

Определи время по часам.

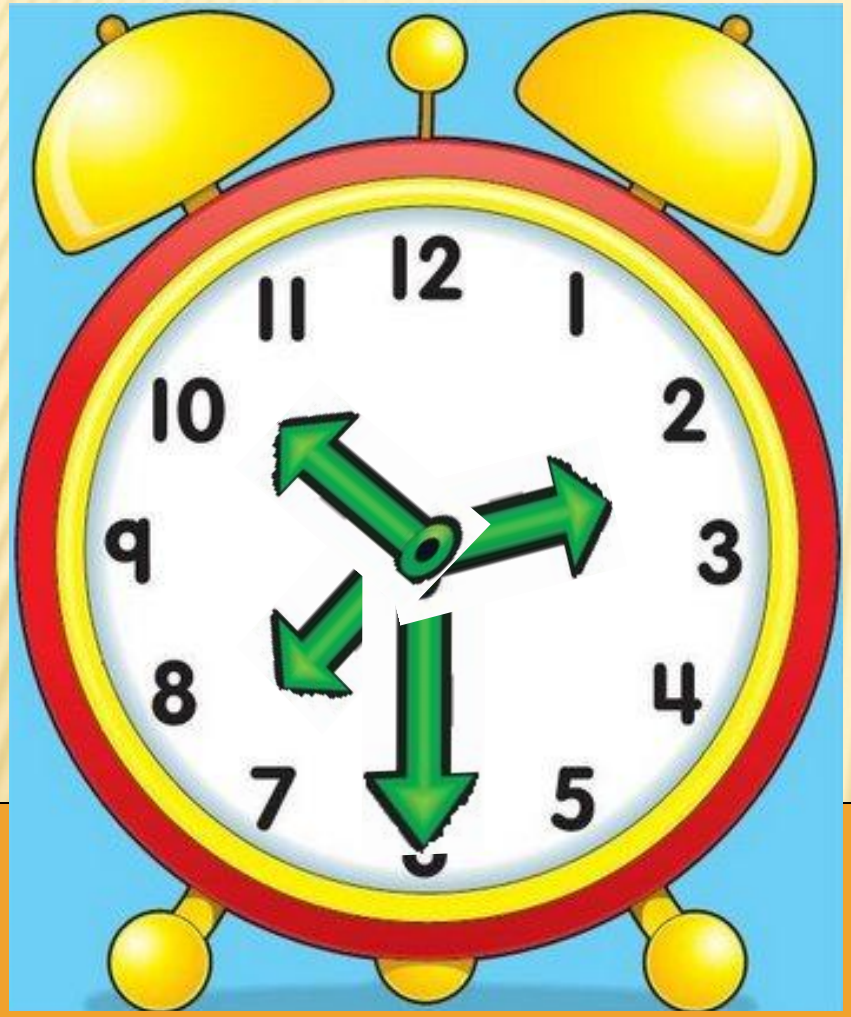

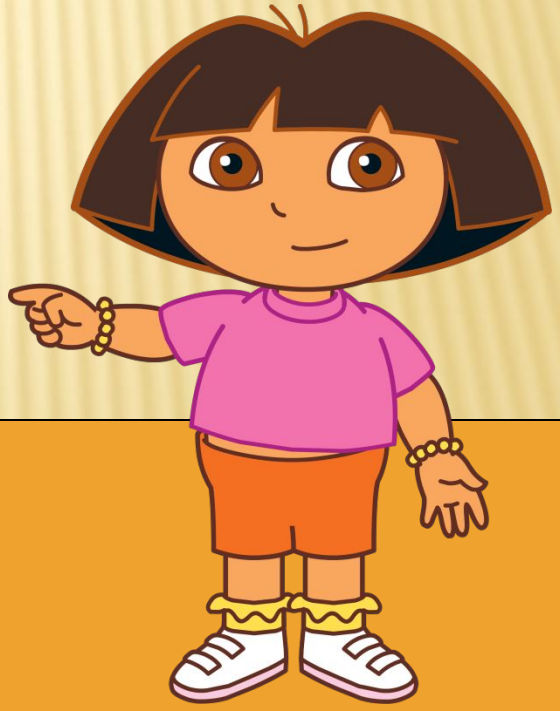

КОГДА МЫ ГОВОРИМ: «МИНУТНОЕ ДЕЛО»?

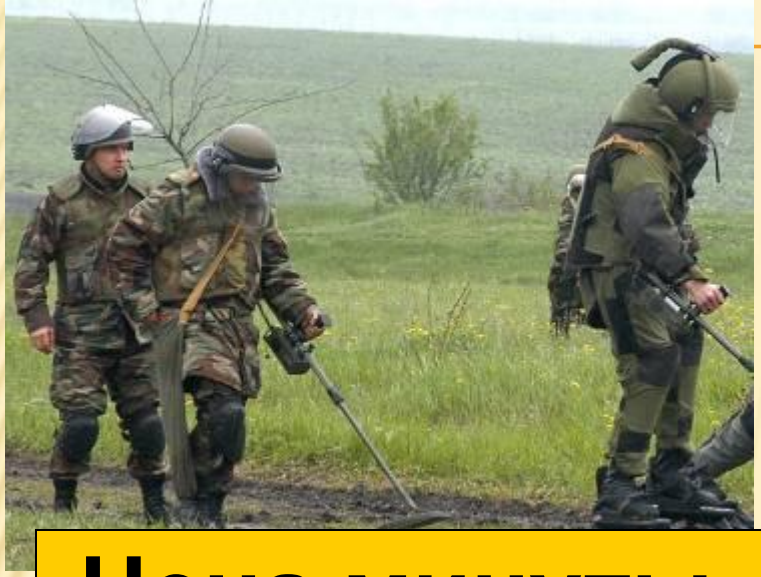

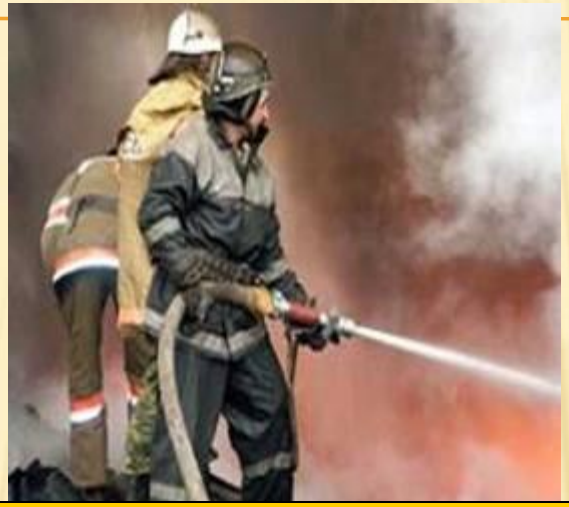

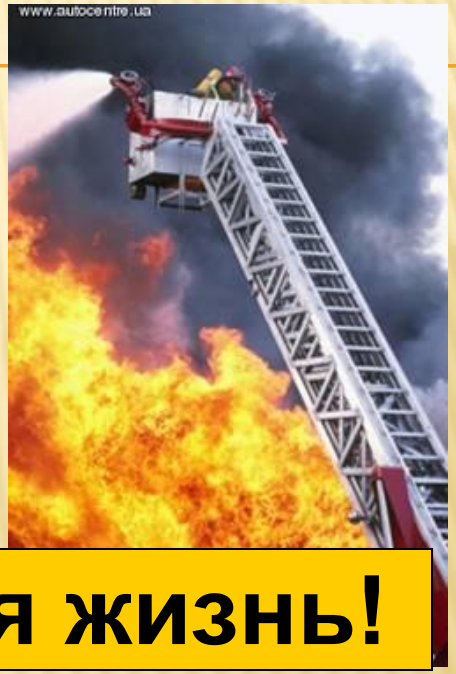

Цена минуты- человеческая жизнь!

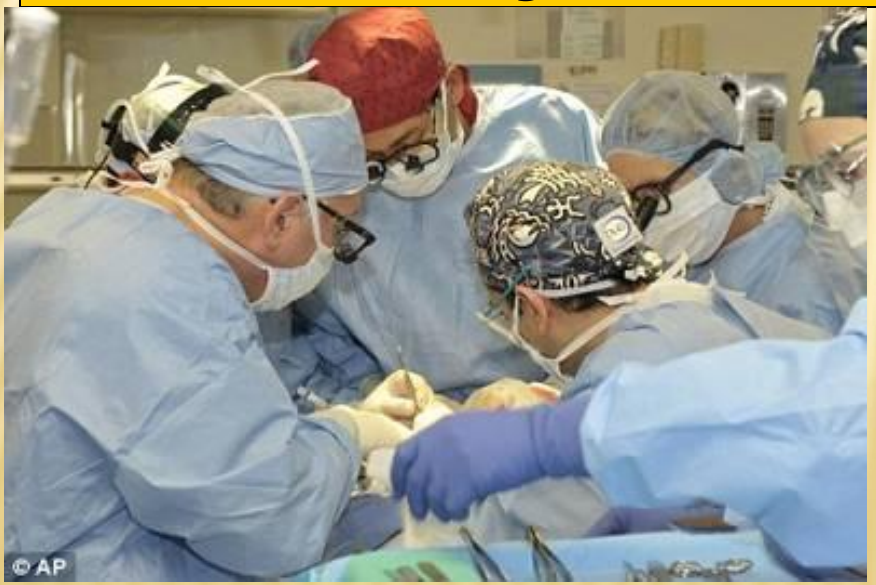

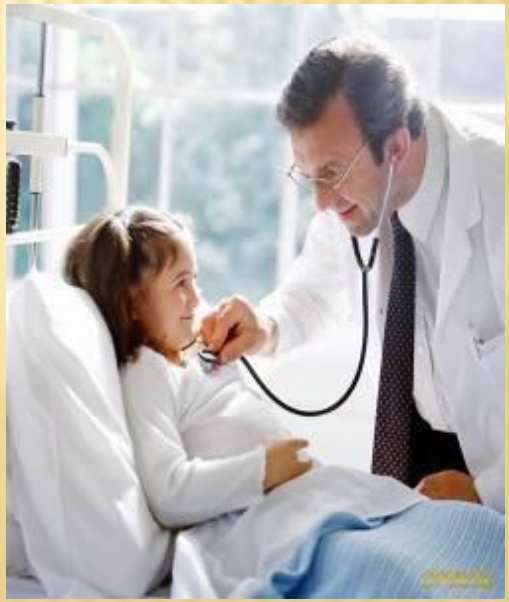

Береги свое и чужое время!

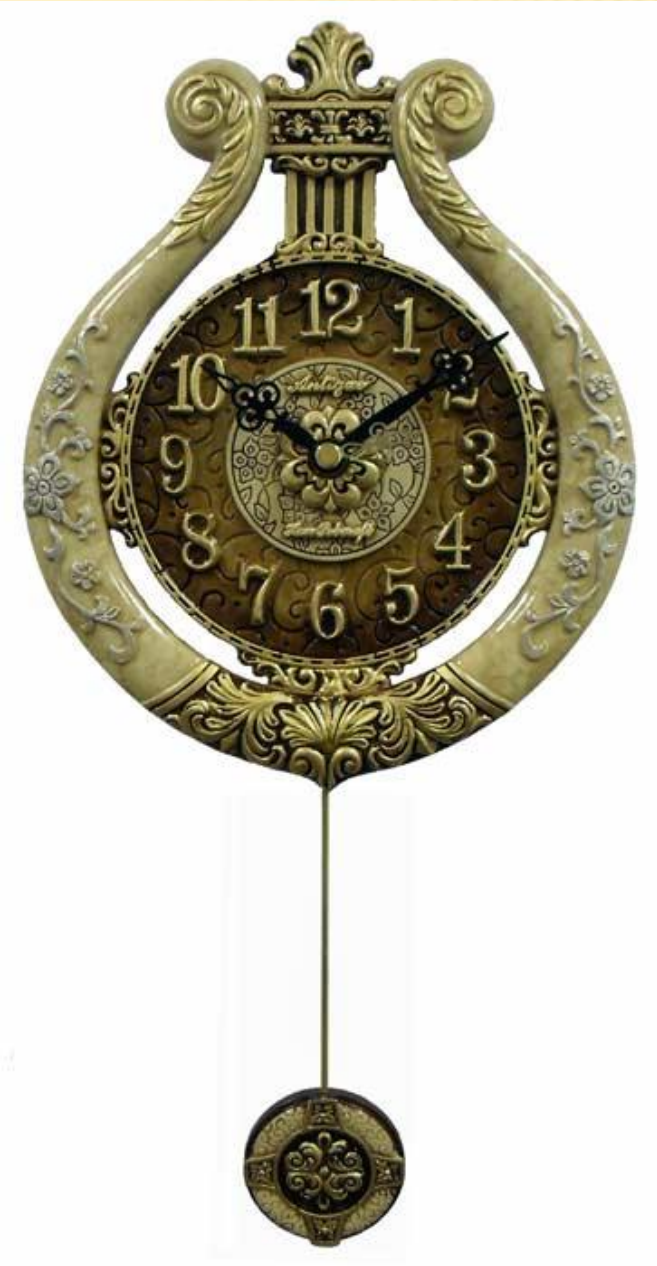