«Закрепление»
Подготовительная группа

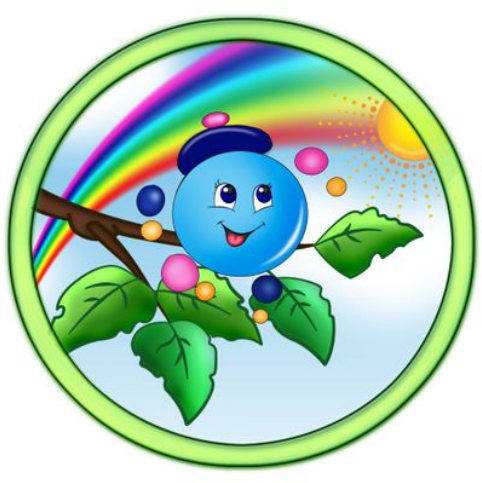

http://linda6035.ucoz.ru/

Помоги Зайчихе сосчитать своих зайчат

1. У Зайчихи было 10 зайчат. Сосчитай их всех от 1 до 10 и обратно.

2. От 9 до 3

1 2 3 4 5 6 7 8 9 10

http://linda6035.ucoz.ru/

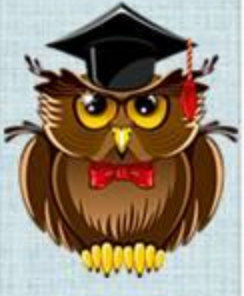

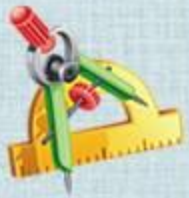

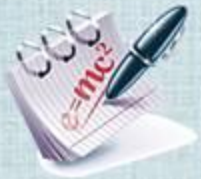

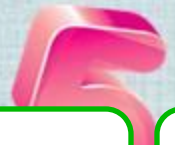

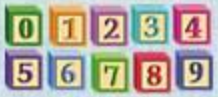

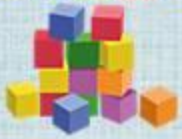

Какое число стоит ПОСЛЕ

3

10 2 8 1 7 6 5 3 9 4

http://linda6035.ucoz.ru/

Разложи цифры на соответствующие ей картинки

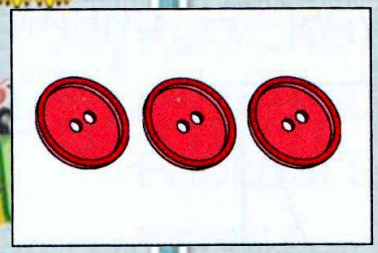
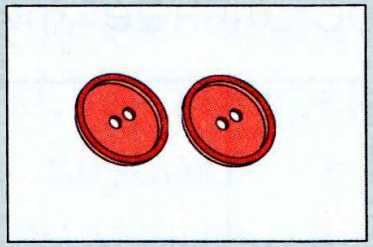
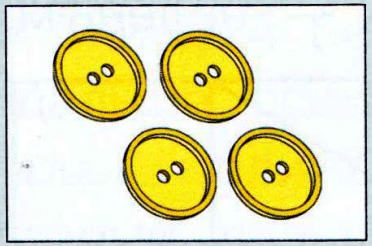
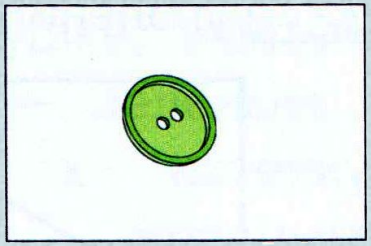

2 6 8 3 1 4 9

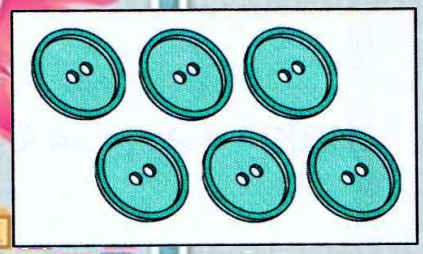
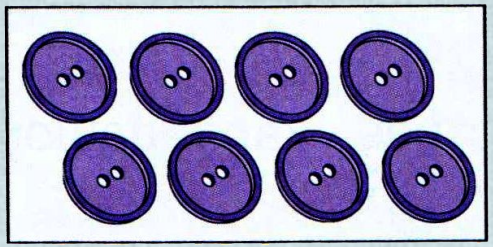
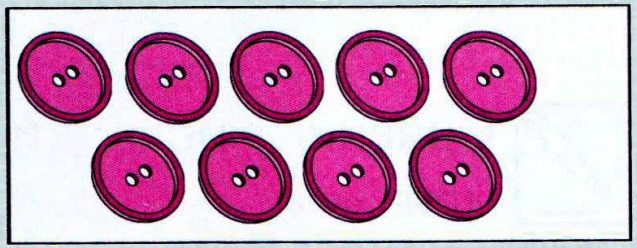

http://linda6035.ucoz.ru/

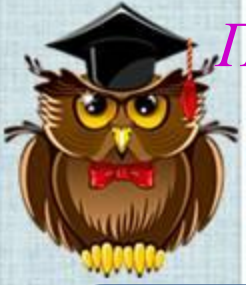

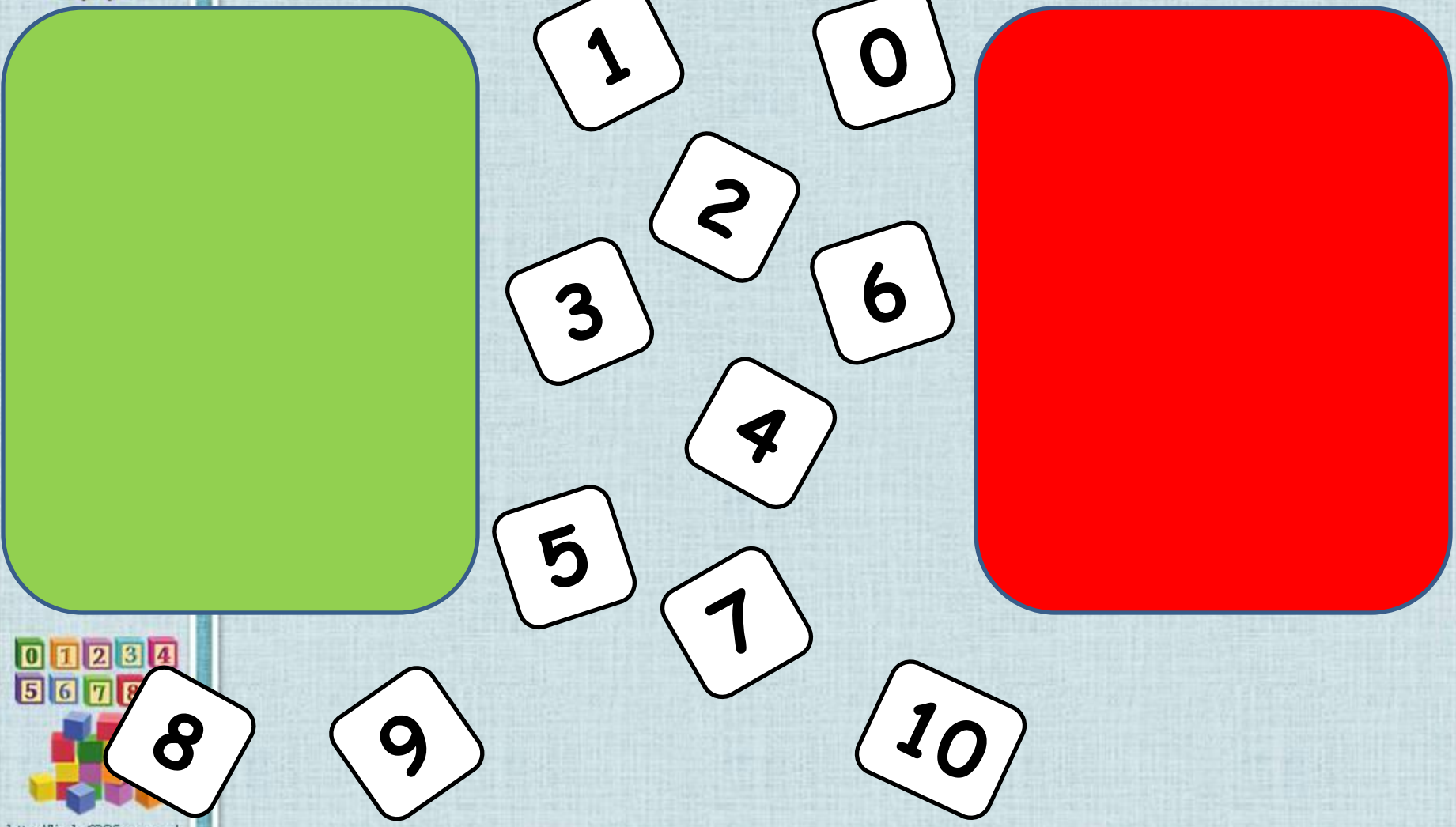

Положи карточки с цифрами БОЛЬШЕ 5 на красный стол, а карточки с цифрами МЕНЬШЕ 5 на зеленый стол

http://linda6035.ucoz.ru/

Сколько понадобилось зайцу кубиков для башни?

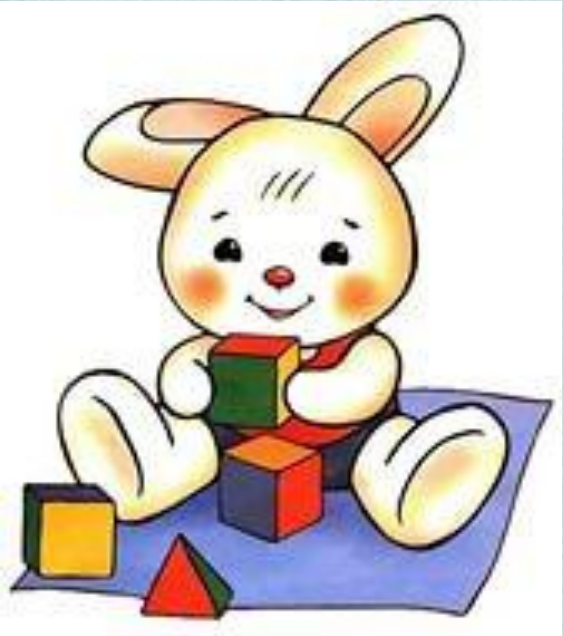

10

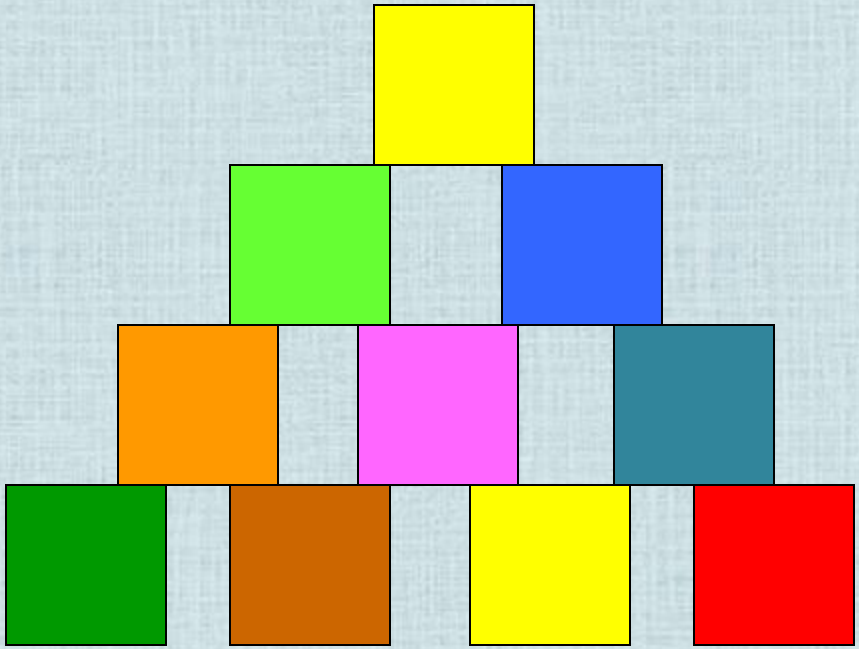

http://linda6035.ucoz.ru/

Сколько зайцев в корзине?

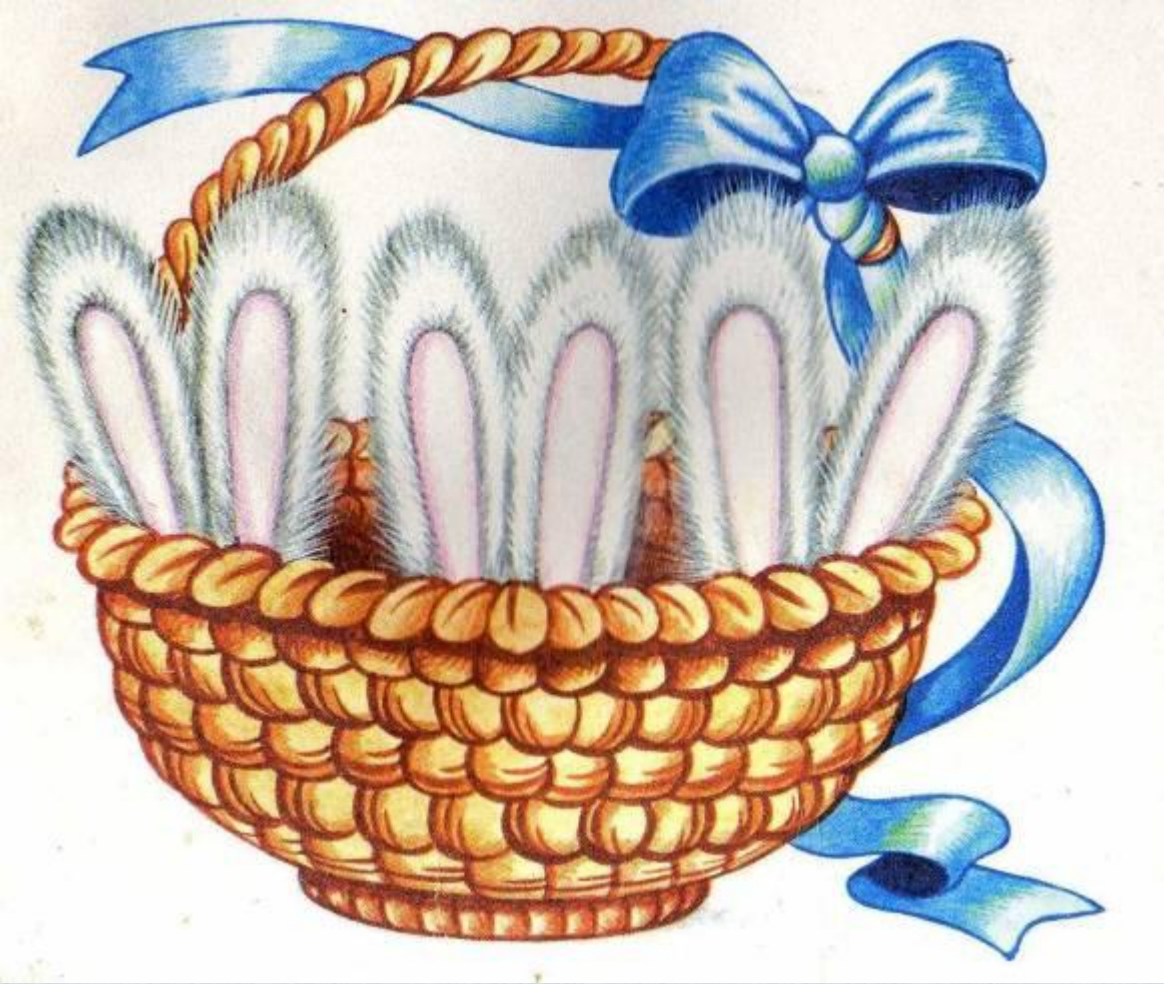

3

http://linda6035.ucoz.ru/

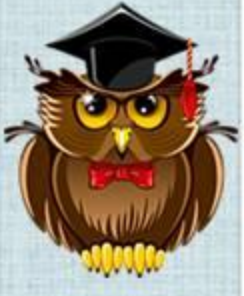

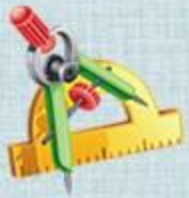

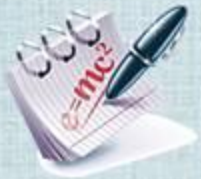

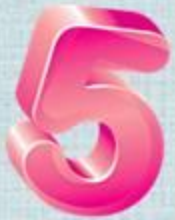

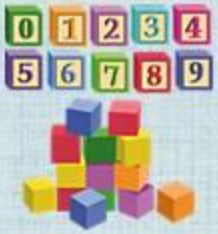

http://linda6035.ucoz.ru/

У крышки стола 4 угла. Сколько останется углов, если 1 угол отпилить?

5 углов

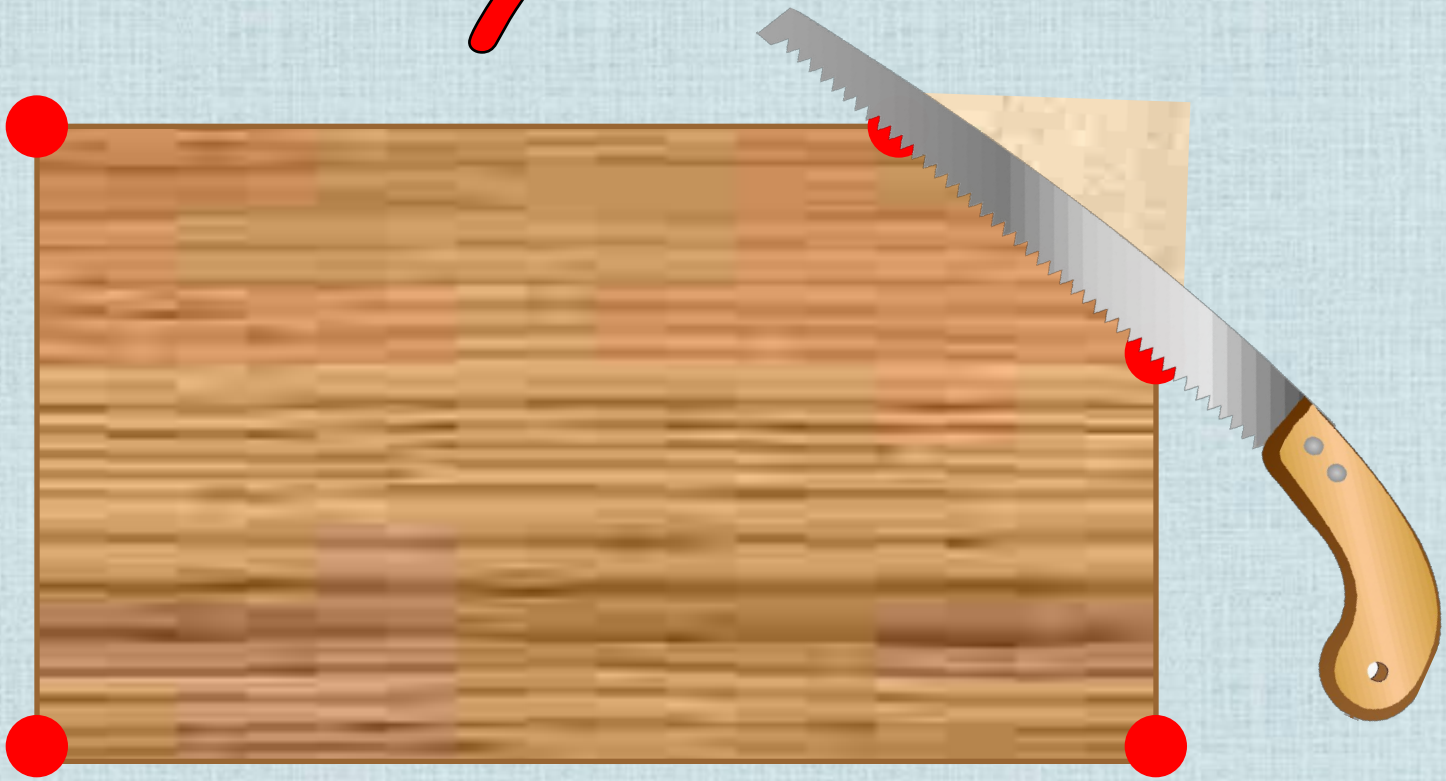

*Реши примеры, прибавляя **1** к следующему числу*

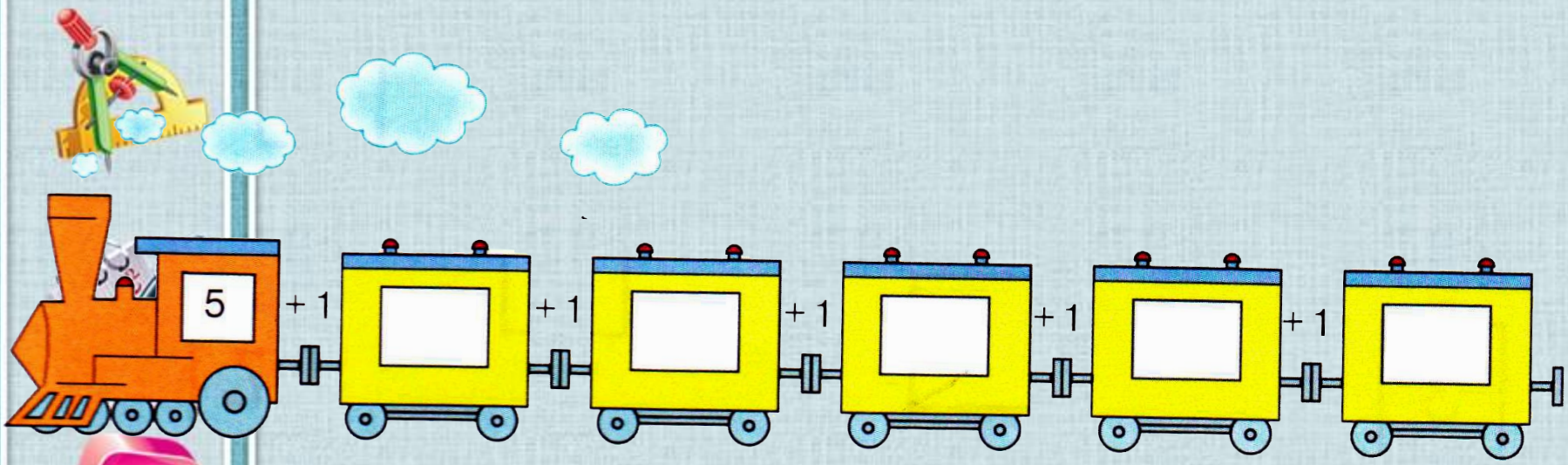

1 2 3 4 5 6 7 8 9 10

http://linda6035.ucoz.ru/

Реши примеры, убавляя 1 от числа

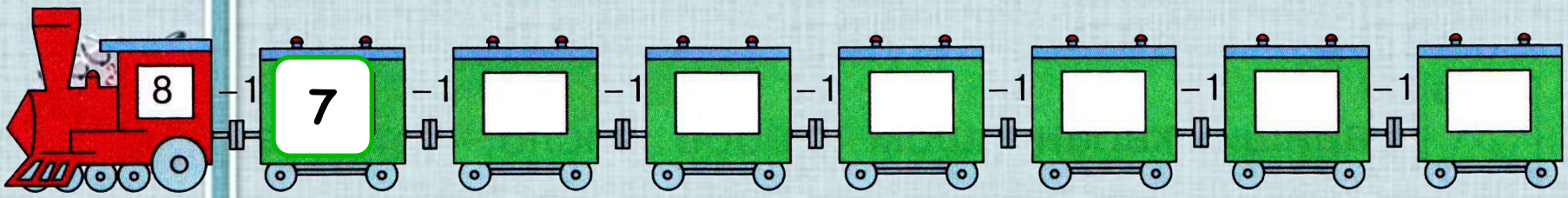

1 2 3 4 5 6 7 8 9 10

http://linda6035.ucoz.ru/

Игра «Засели домики»

10

1	9
8	2
4	6

7

1	6
5	2
3	4

6

1	5
4	2
3	3

http://linda6035.ucoz.ru/

Числовые человечки

Плоскостные и объемные геометрические фигуры

Геометрические фигуры

Плоские фигуры

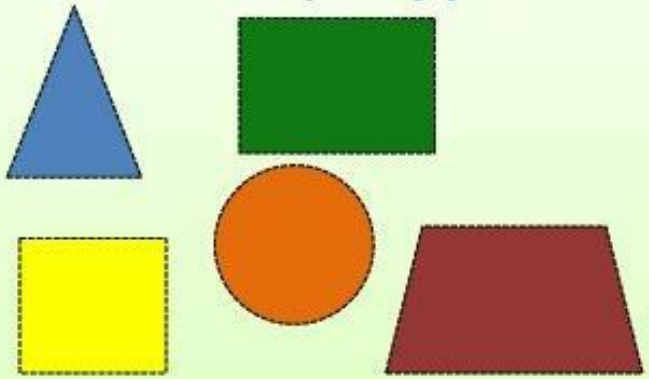

Можно целиком расположить на одной плоской поверхности.

Объёмные фигуры

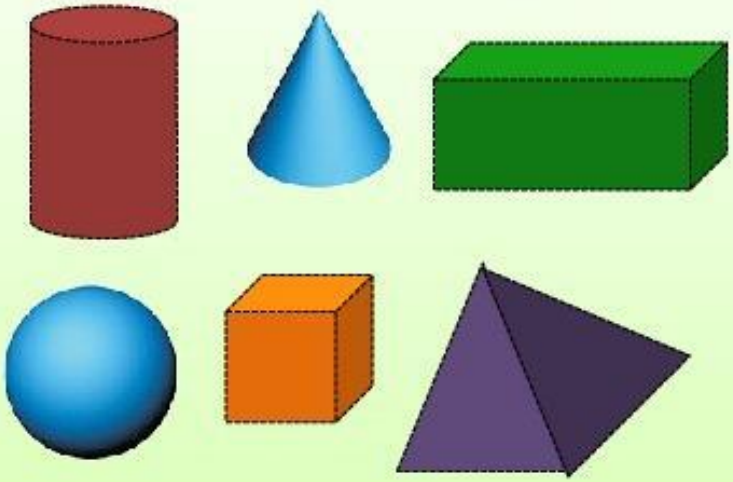

Занимают определённое пространство, возвышаются над плоской поверхностью.

http://linda6035.ucoz.ru/

Геометрические фигуры

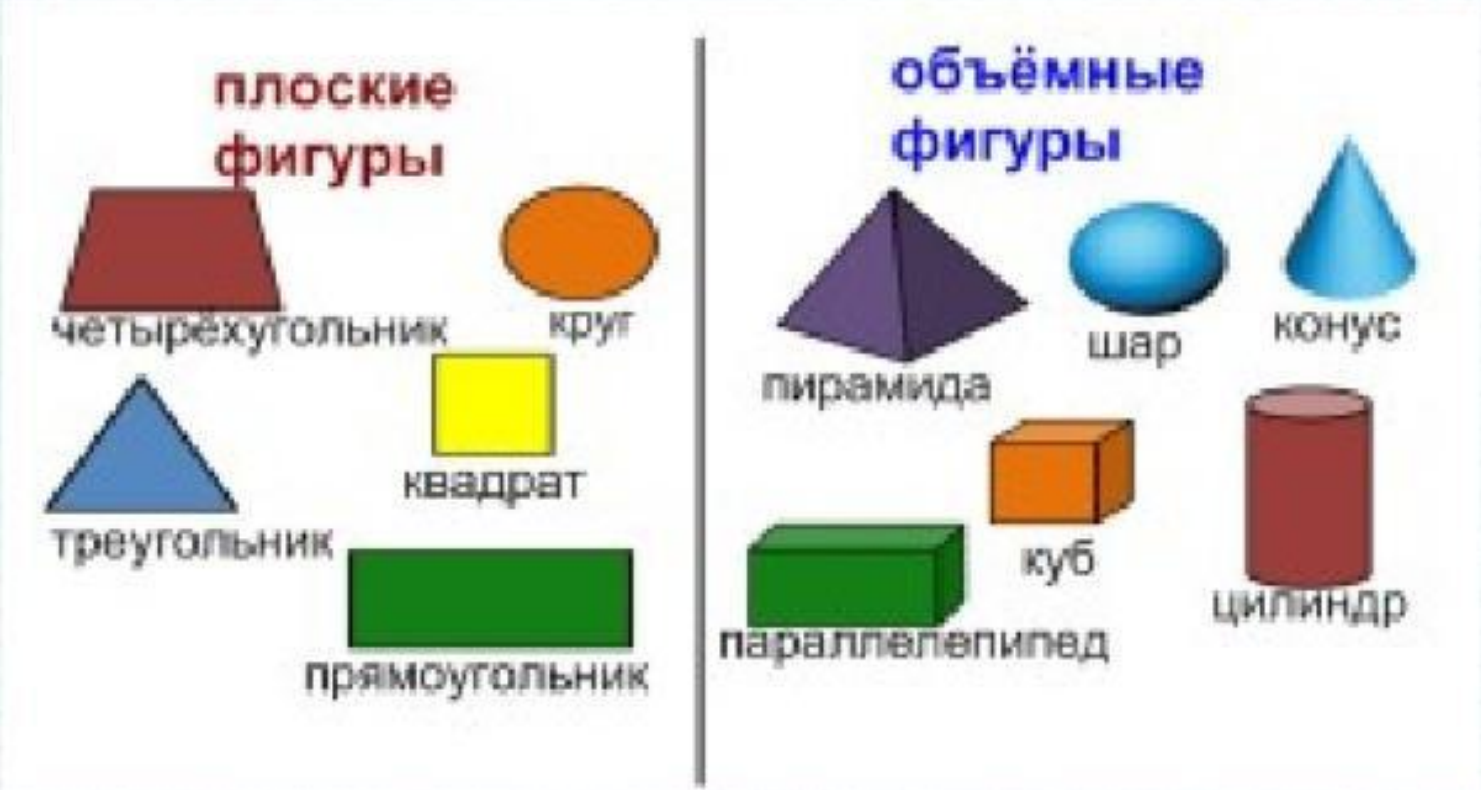

http://linda6035.ucoz.ru/

Сравнение предметов по величине

Показываем одинаковые предметы разной величины:

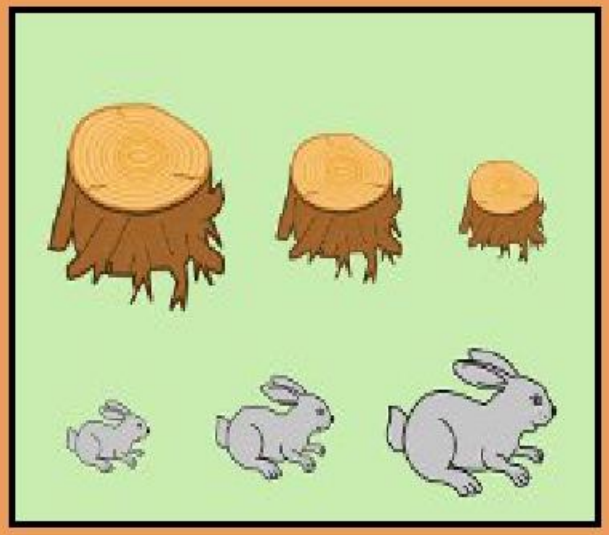

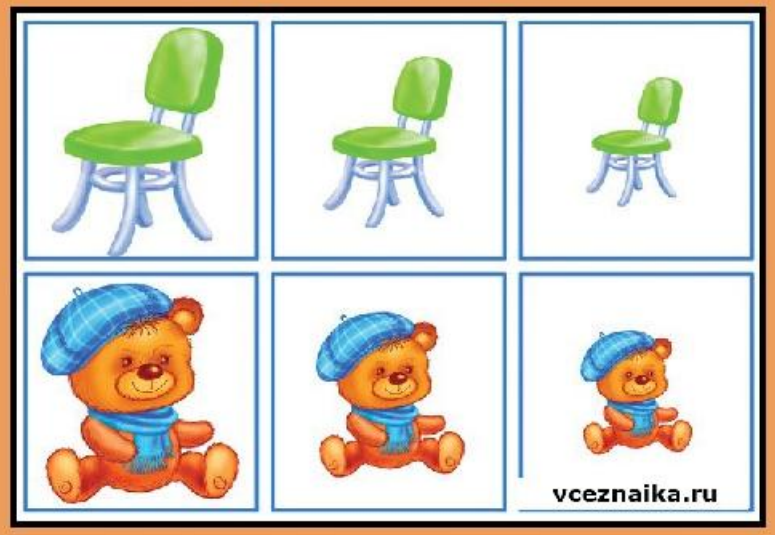

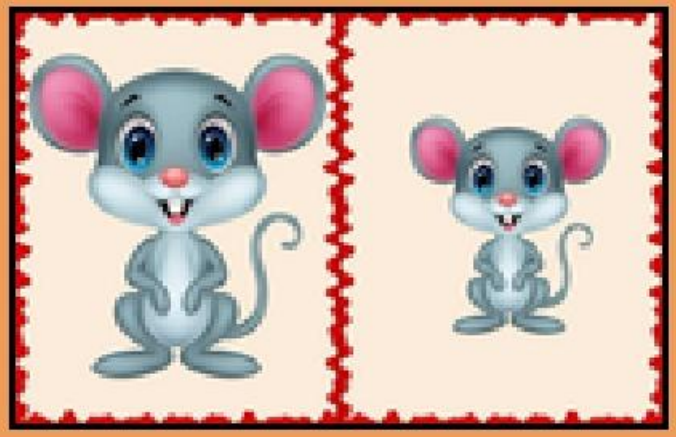

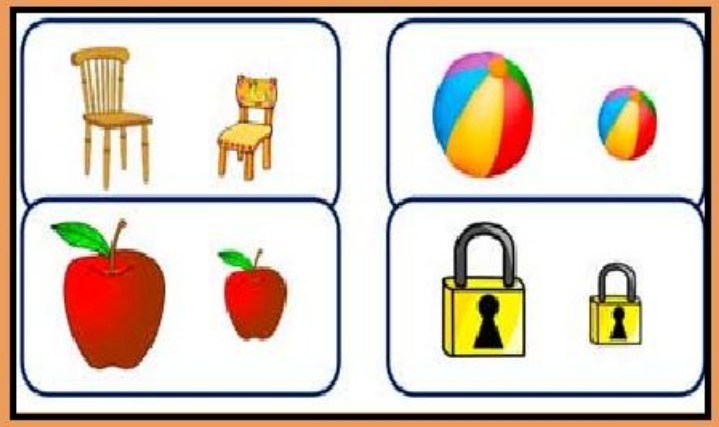

http://linda6035.ucoz.ru/

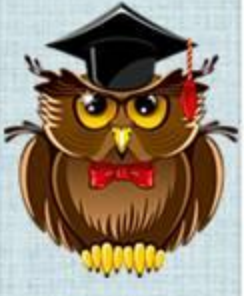

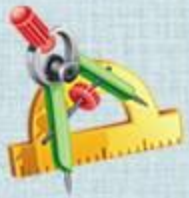

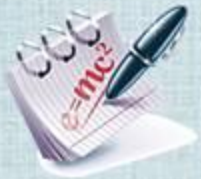

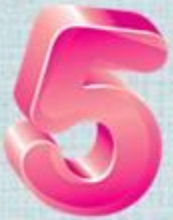

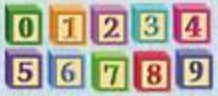

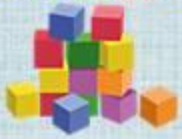

http://linda6035.ucoz.ru/

Молодец!