Черчение 8 класс

Проецирование – процесс получения изображений предмета на плоскости с помощью проецирующих лучей.

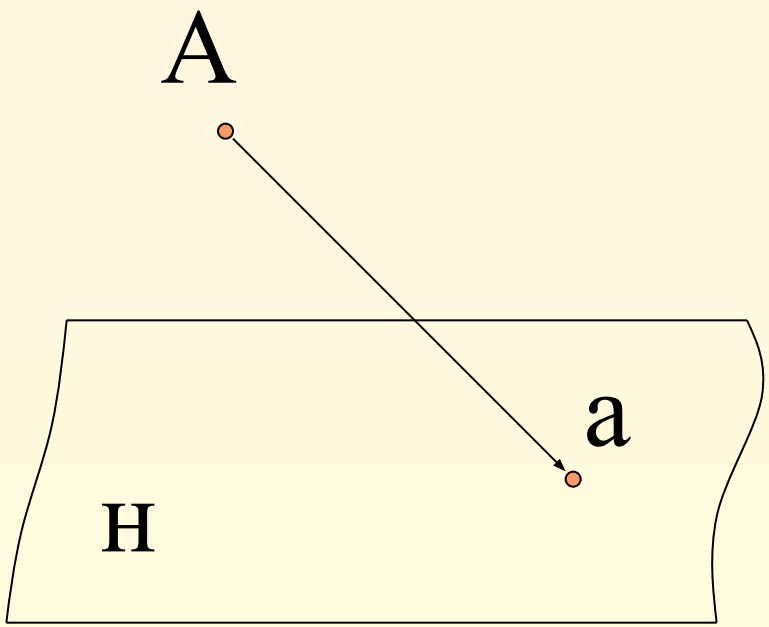

- т. А – точка в пространстве
- плоскость Н – плоскость проекций
- Луч А а – проецирующий луч
- т. а – проекция т. А на плоскость Н

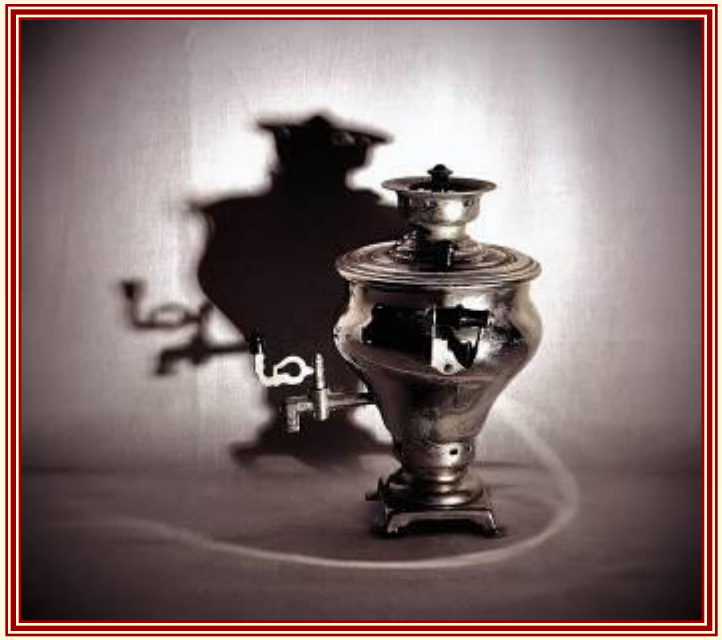

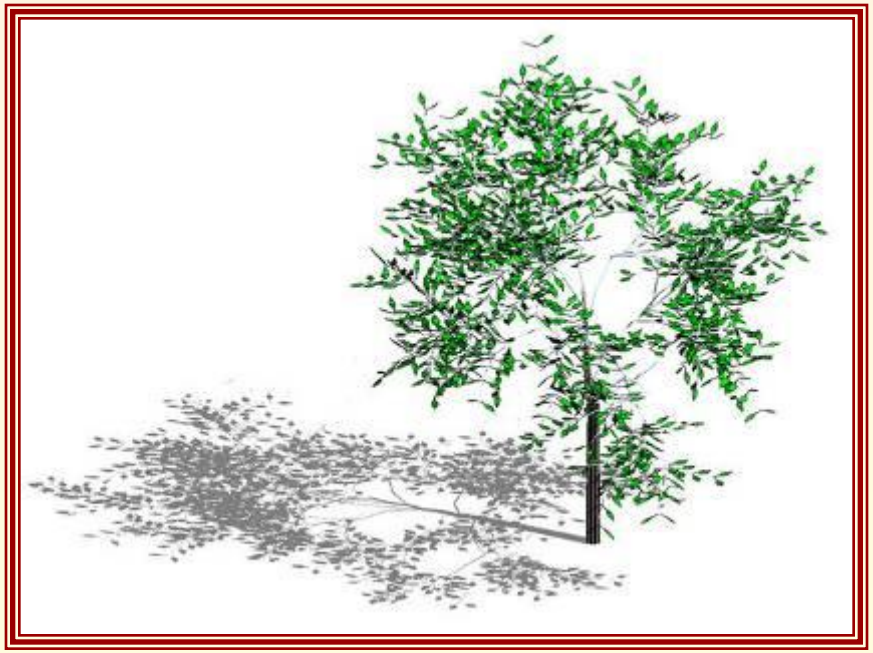

Проекция – изображение предмета на плоскости, полученное с помощью проецирующих лучей.

- ***Проекция*** - своеобразная тень предмета

1.

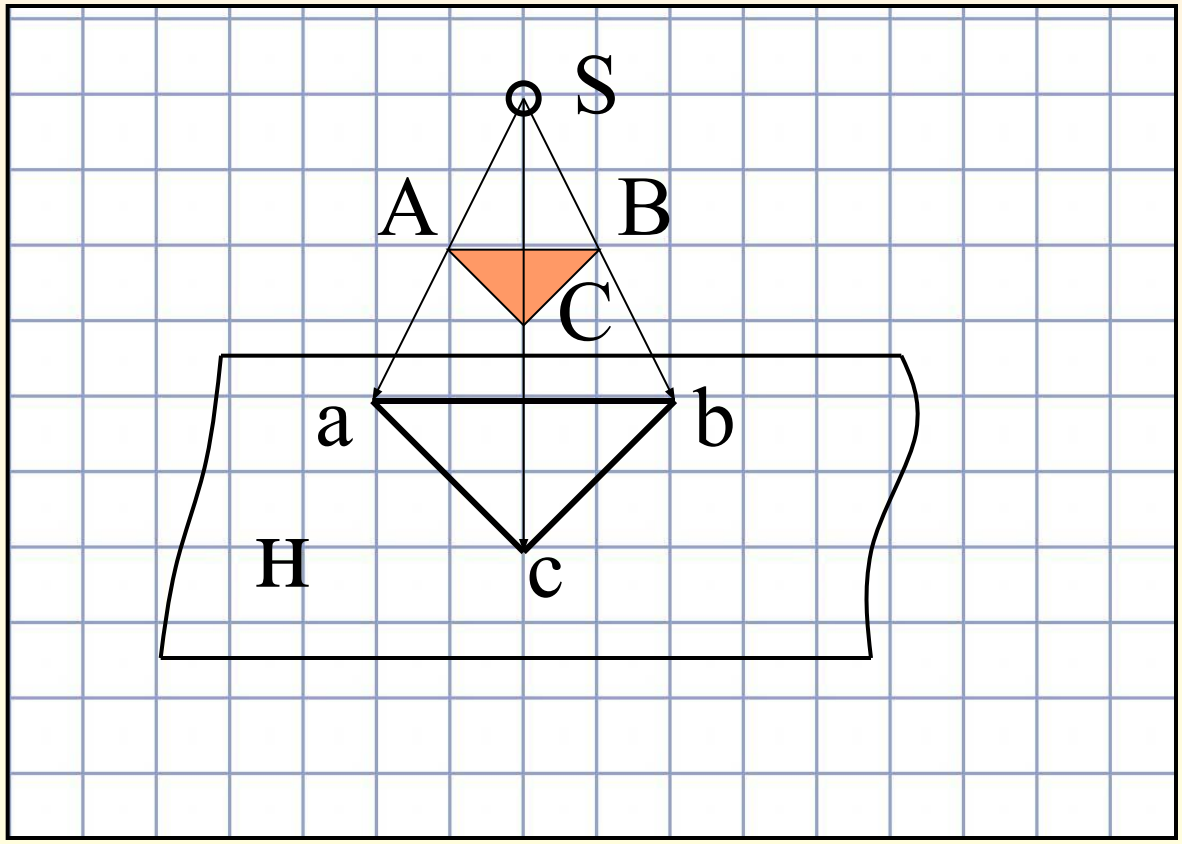

<u>Центральное</u> – проецирующие лучи выходят из одного центра

- Изображение больше проецируемого предмета

Применение центрального проецирования в жизни

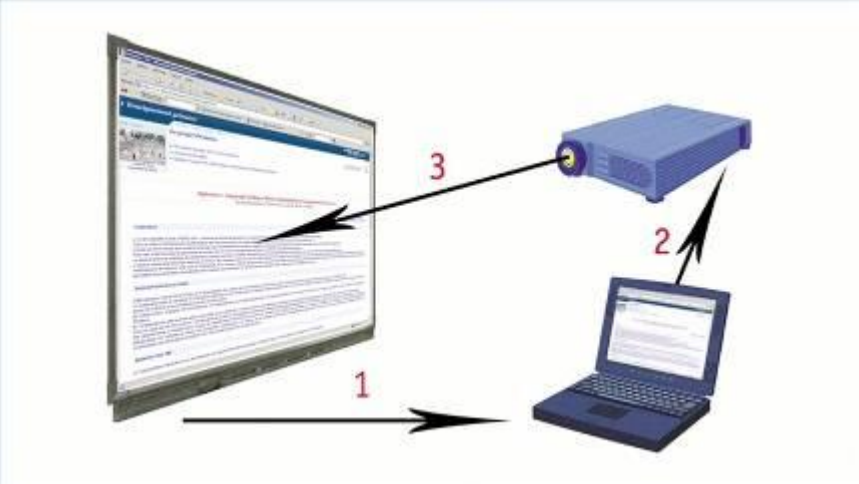

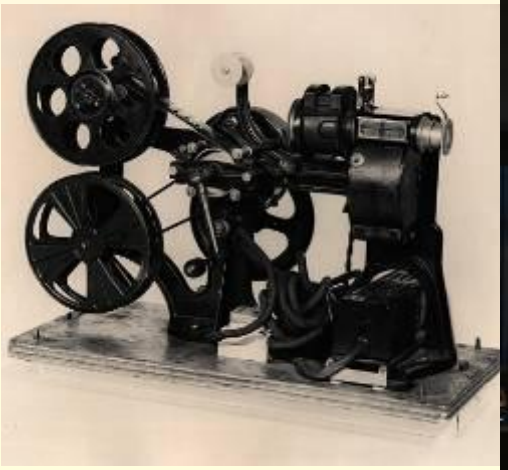

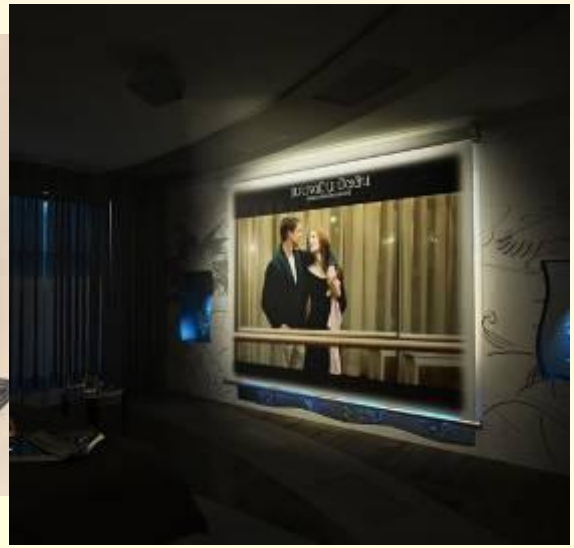

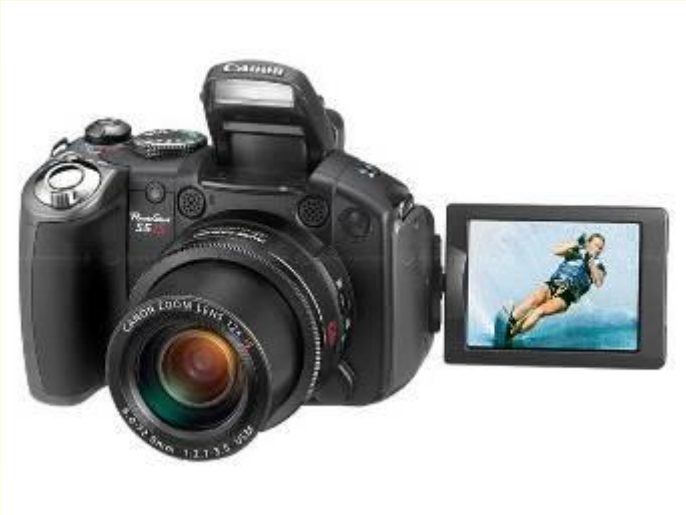

- работа проектора;
- кинотеатр;
- фотография.

2. <u>Параллельное</u> – проецирующие лучи проходят параллельно друг другу.

- косоугольное;
- прямоугольное.

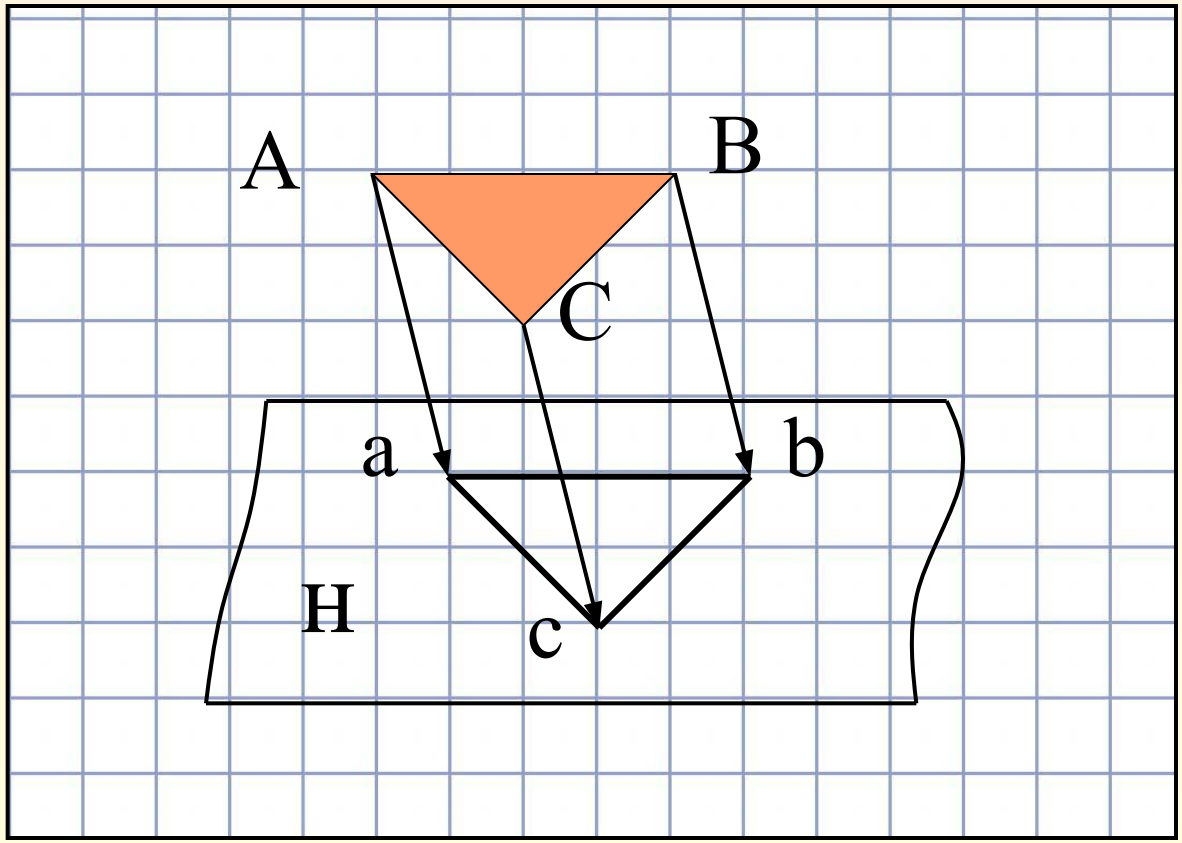

Косоугольное *– проецирующие лучи проходят под острым углом к плоскости проекций*

Применение косоугольного проецирования в жизни

- тень от предметов;
- овалы.

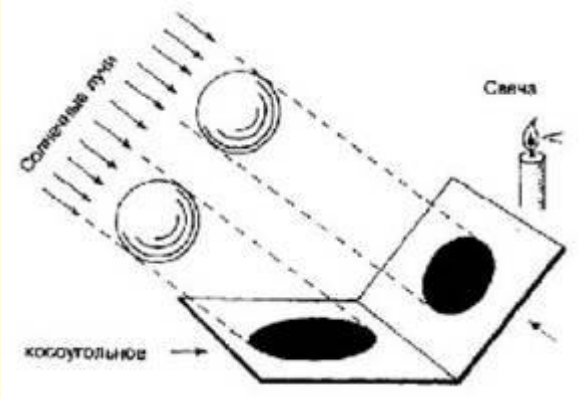

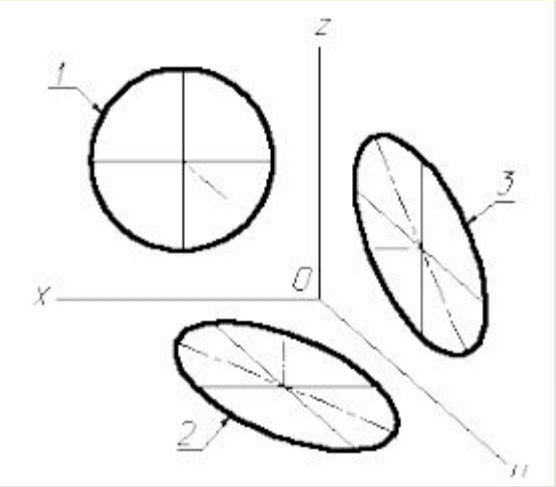

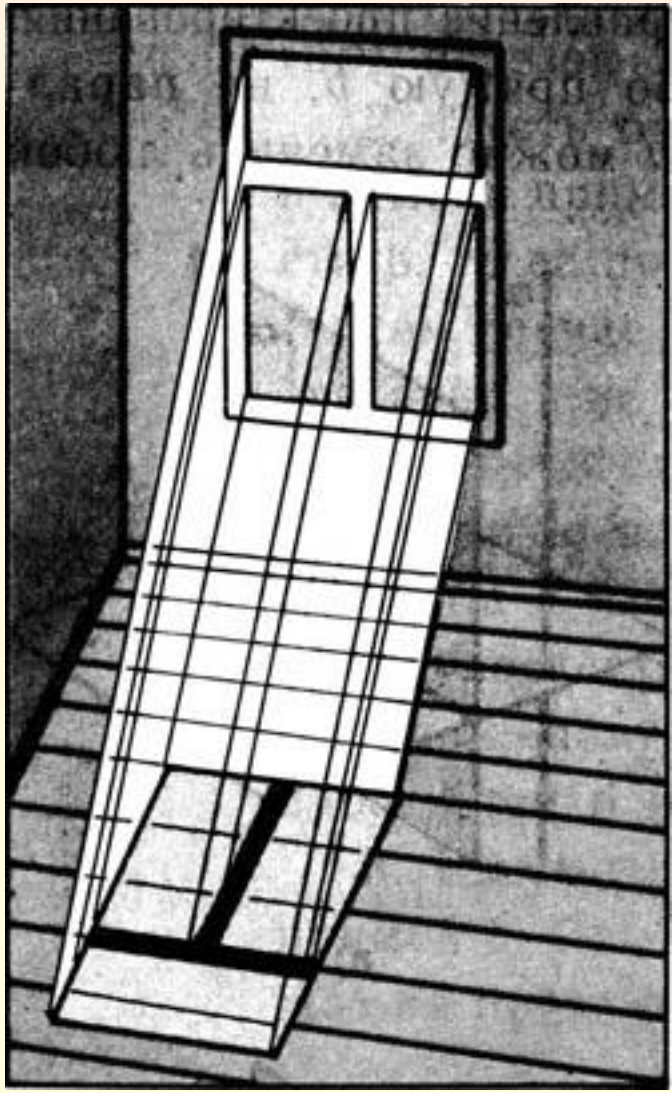

***Прямоугольное** – проецирующие лучи проходят под прямым углом к плоскости проекций*

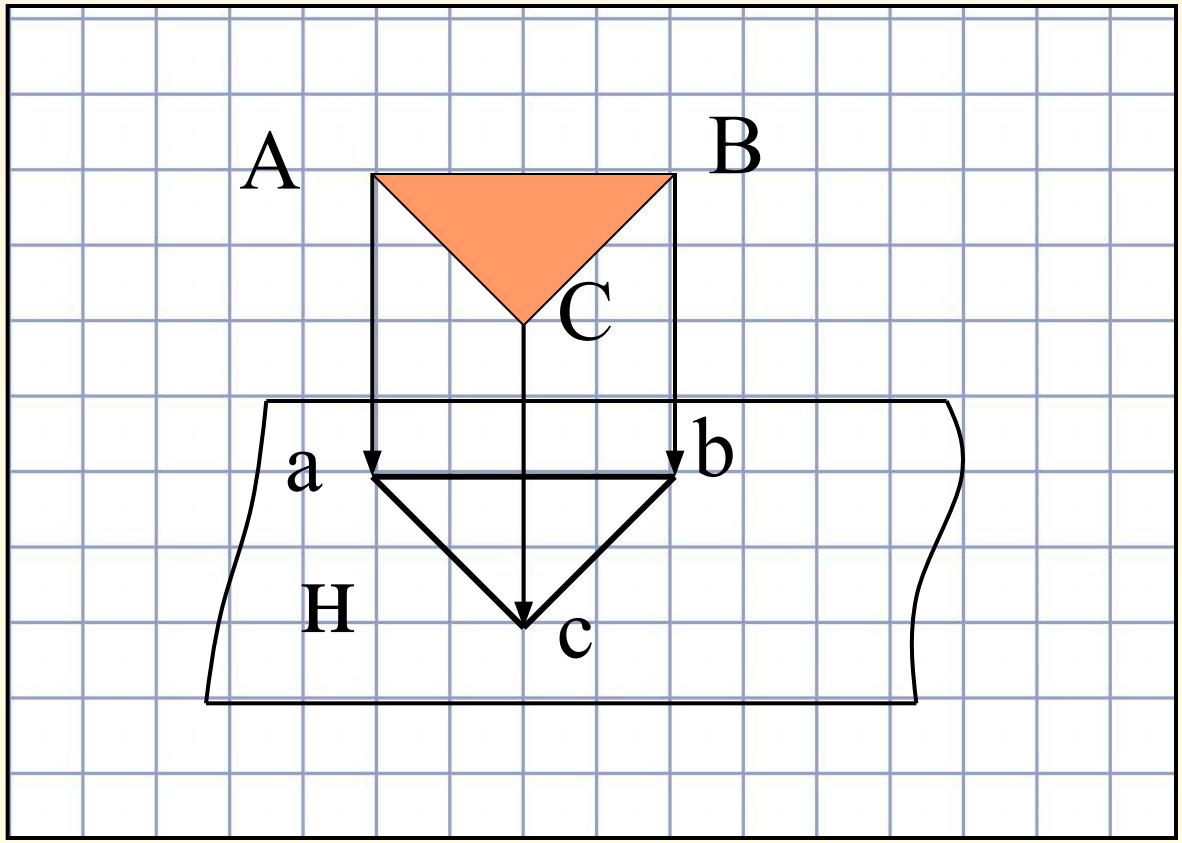

- Изображение равно предмету.

Применение прямоугольного проецирования в жизни

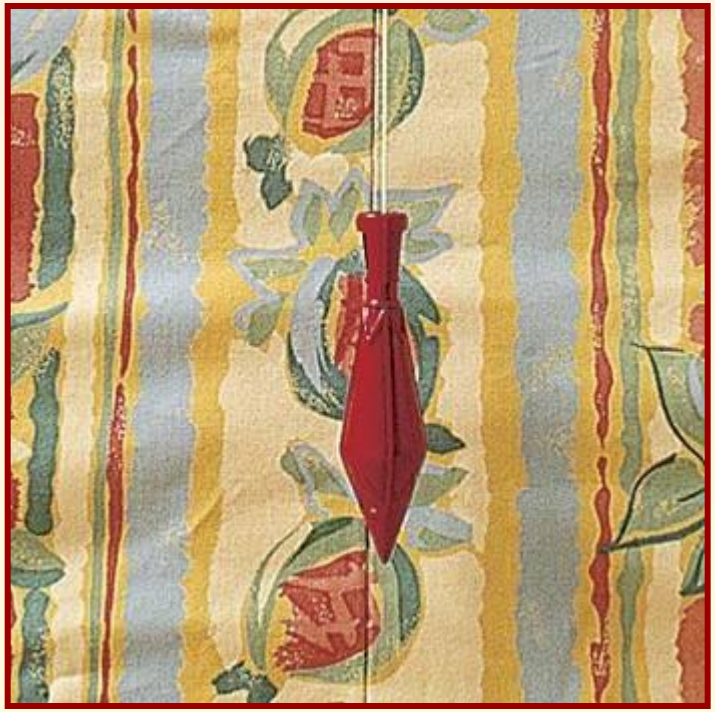

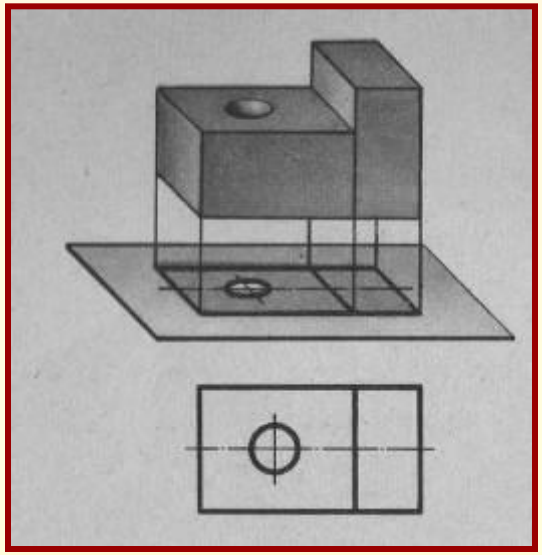

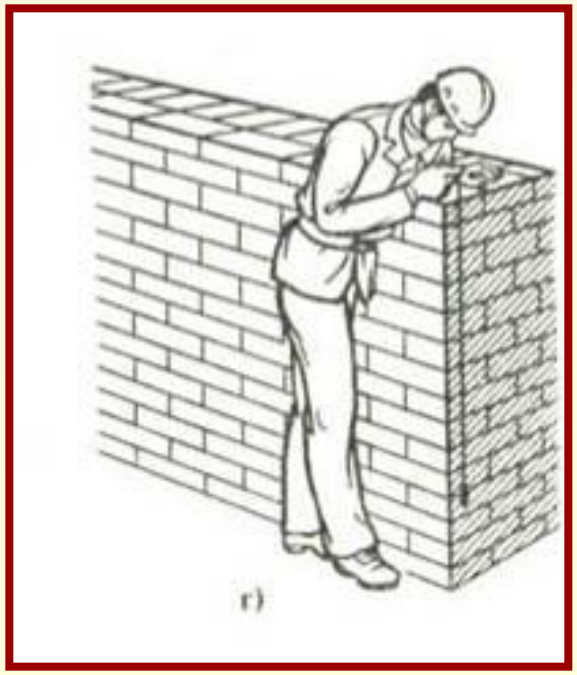

- отвес для проверки вертикальности линии, стены;
- строят чертежи.

Проверка понимания
(да или нет).

1. Прямоугольное проецирование – частный случай параллельного проецирования. **Да**
2. При прямоугольном проецировании отрезки всегда изображаются в натуральную величину. **Да**
3. При проецировании проекции точек обозначают заглавными буквами. **Нет**
4. Отрезок прямой параллельной плоскости проекций изображается на ней точкой. **Нет**
5. При прямоугольном проецировании сохраняется параллельность. **Да**
6. Можно ли при проецировании прямоугольника получить треугольник. **Нет**
7. Отрезок прямой перпендикулярный плоскости проекций изображается на ней точкой **Да**

Домашнее задание

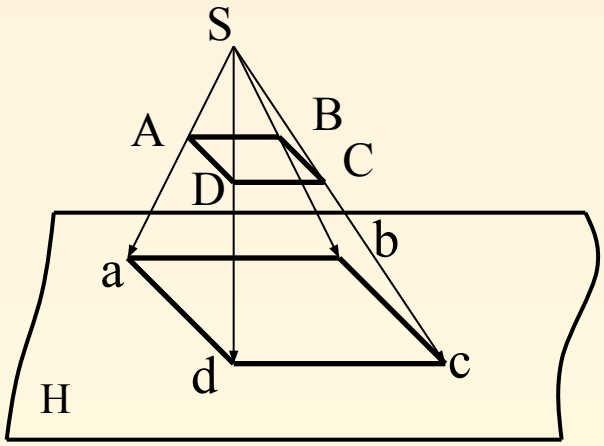

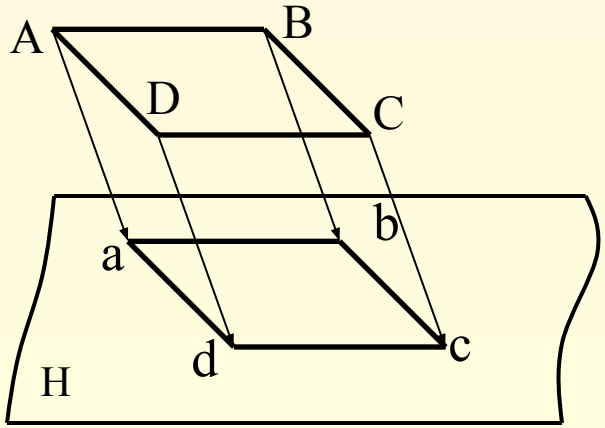

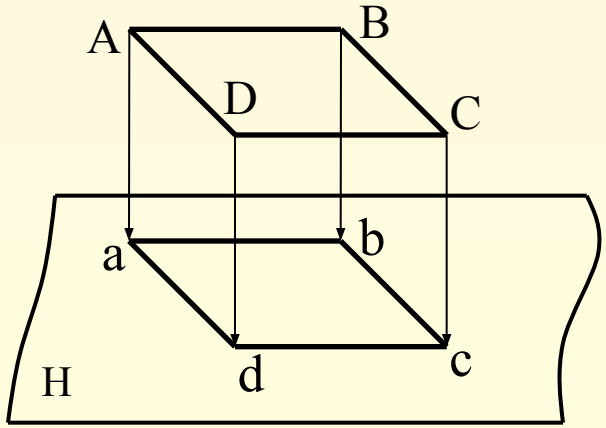

- На формате выполнить проецирование четырёхугольника всеми способами.

Желаю удачи