Функция $y=ax^2$, её свойства и график.

8 класс

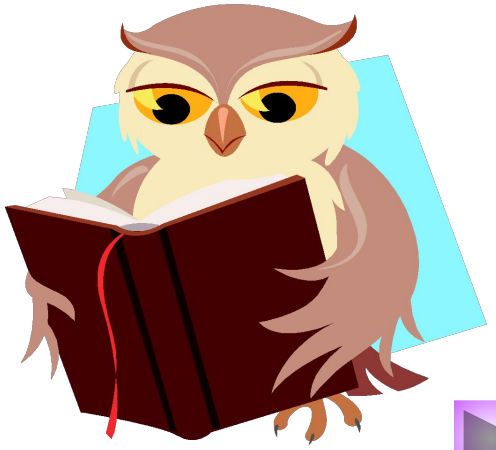

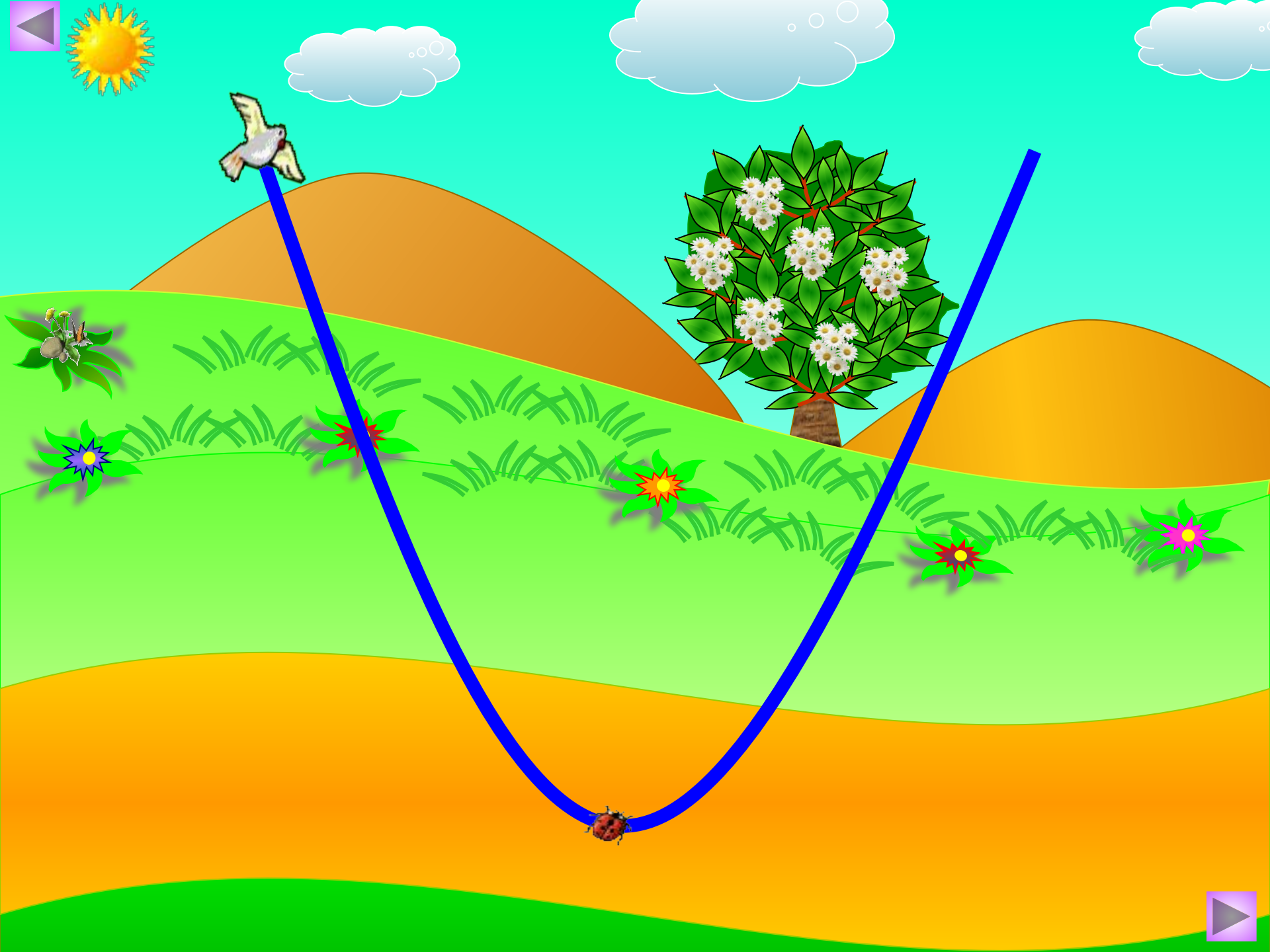

$y=x^2$

Графиком является парабола.

Точка (0;0) – вершина параболы

Ветви направлены вверх

Ось y – ось симметрии

x	-3	-2	-1	0	1	2	3
y	9	4	1	0	1	4	9

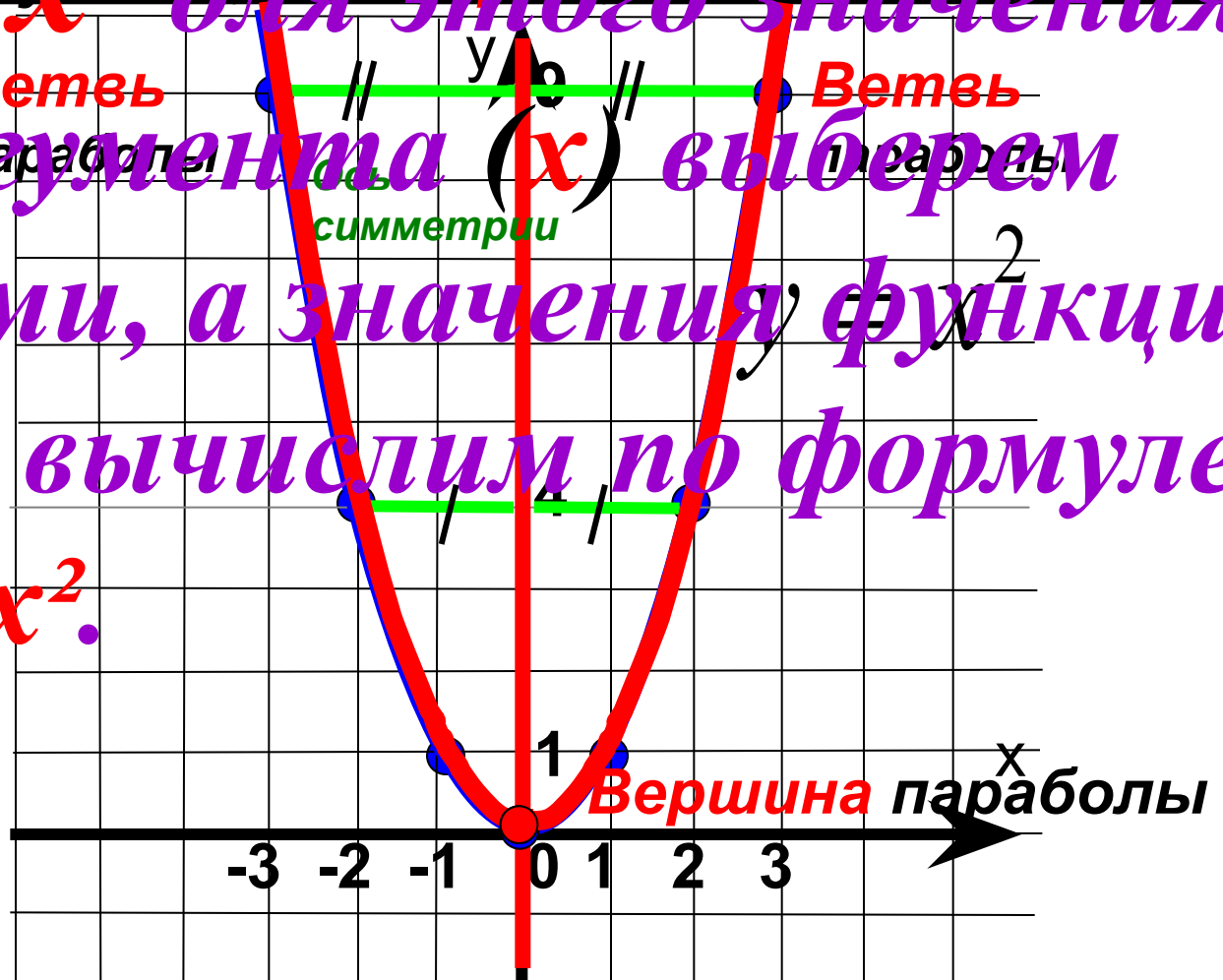

Построим график функции $y=x^2$. Для этого значения аргумента (x) выберем сами, а значения функции (y) вычислим по формуле $y=x^2$.

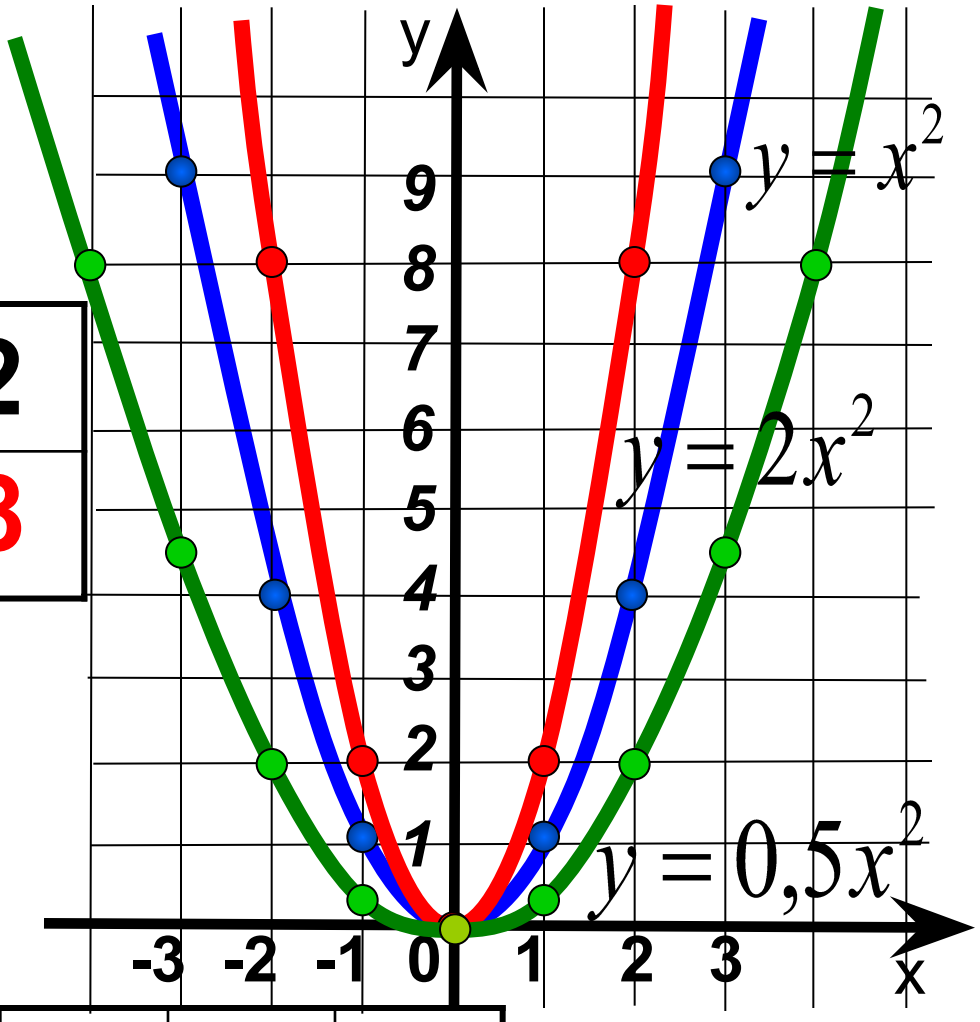

Постройте график функции:

$$y = 2x^2$$

x	- 2	-1	0	1	2
y	8	2	0	2	8

Постройте график функции:

$$y = 0,5x^2$$

x	- 3	- 2	-1	0	1	2	3
y	4,5	2	0,5	0	0,5	2	4,5

График функции $y=ax^2$ может быть получен из графика функции $y=x^2$ путем растяжения его вдоль оси Оу в а раз (а-натуральное число).

Зависимость «степени крутизны » параболы от коэффициента а.

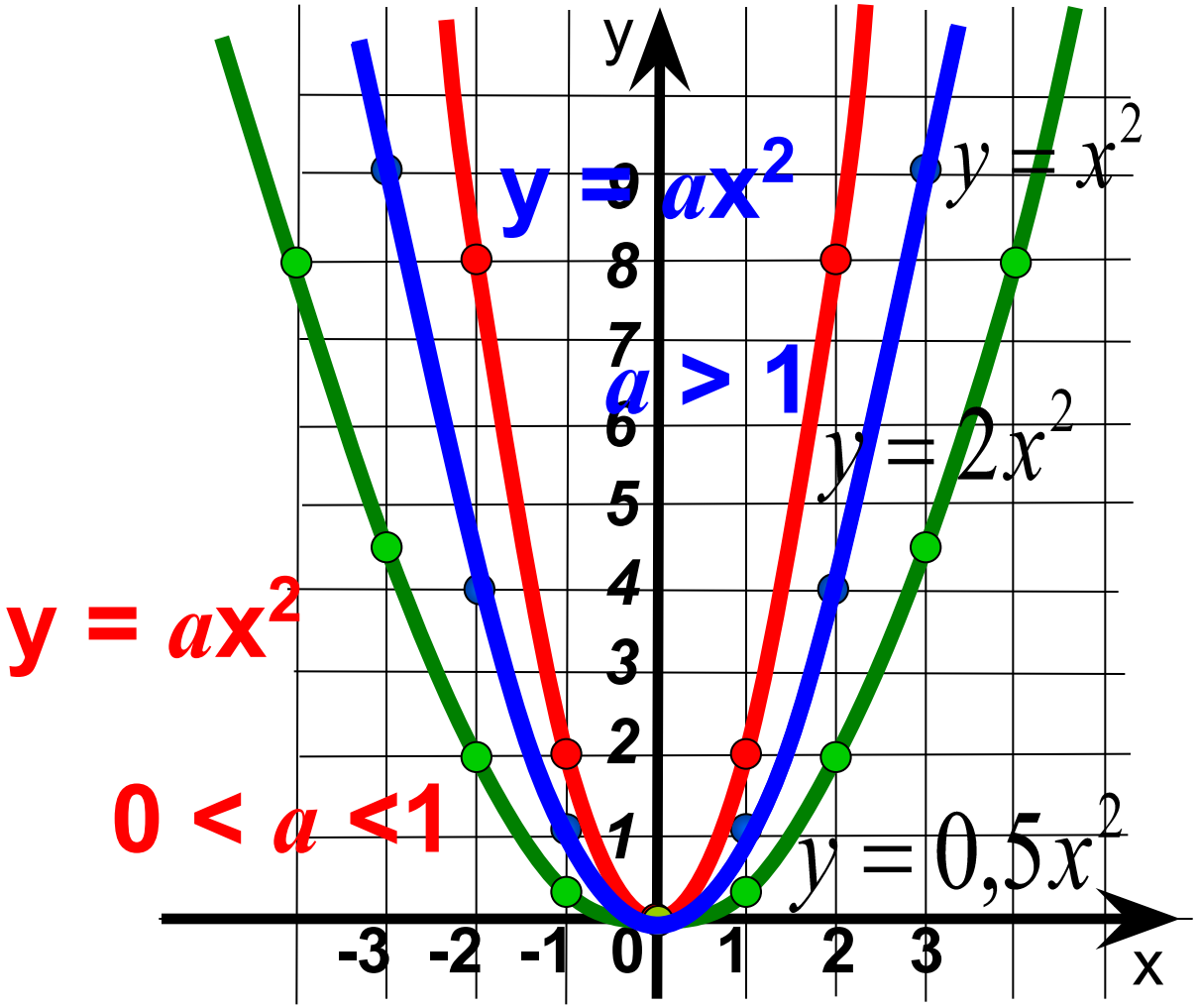

Свойства функции $y=ax^2$ $(a>0)$:

1. Область определения $D(y)=(-\infty;+\infty)$
2. Область значений $E(y)=[0;+\infty)$
3.

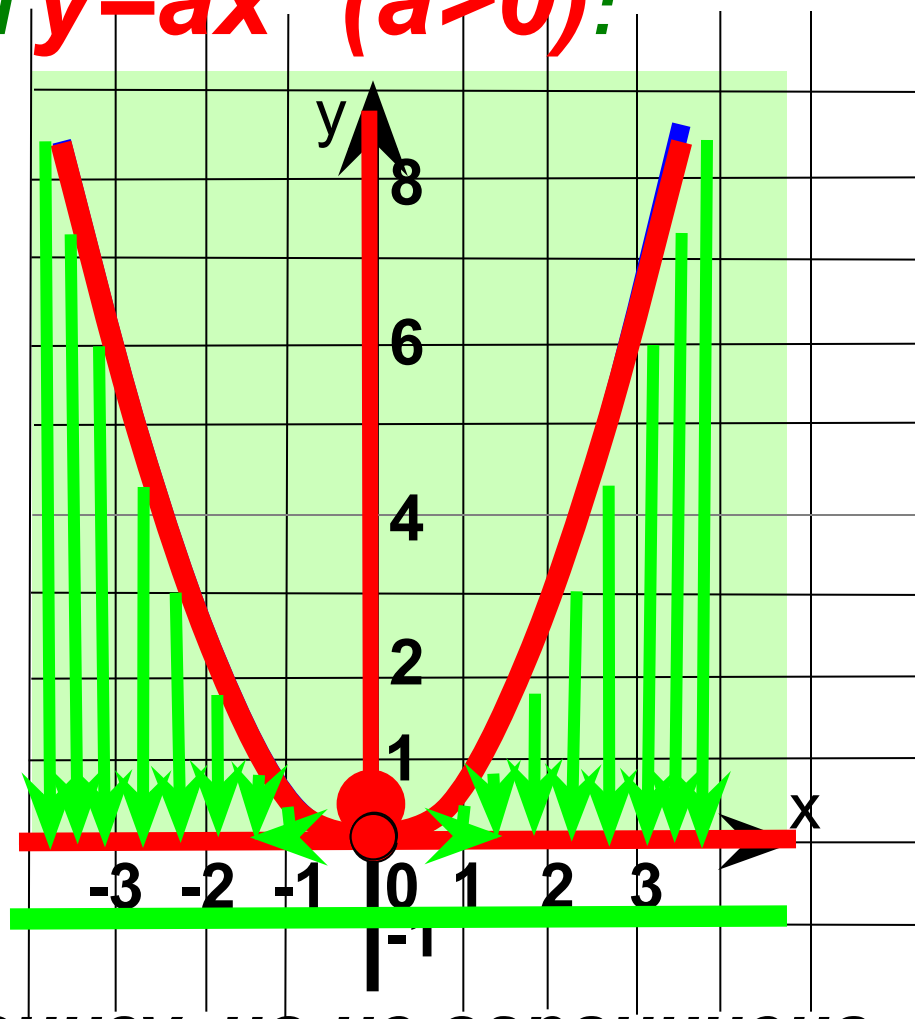

$y=0$, если $x=0$
   $y>0$, если
   $x \in (-\infty;0) \cup (0;+\infty)$

4. Функция убывает при $x \in (-\infty;0]$
   Функция возрастает при $x \in [0;+\infty)$
5. Ограниченность
   Функция ограничена снизу, но не ограничена сверху.
6. $y_{наим.}=0$ $y_{наиб.}=$ НЕТ
7. Непрерывность

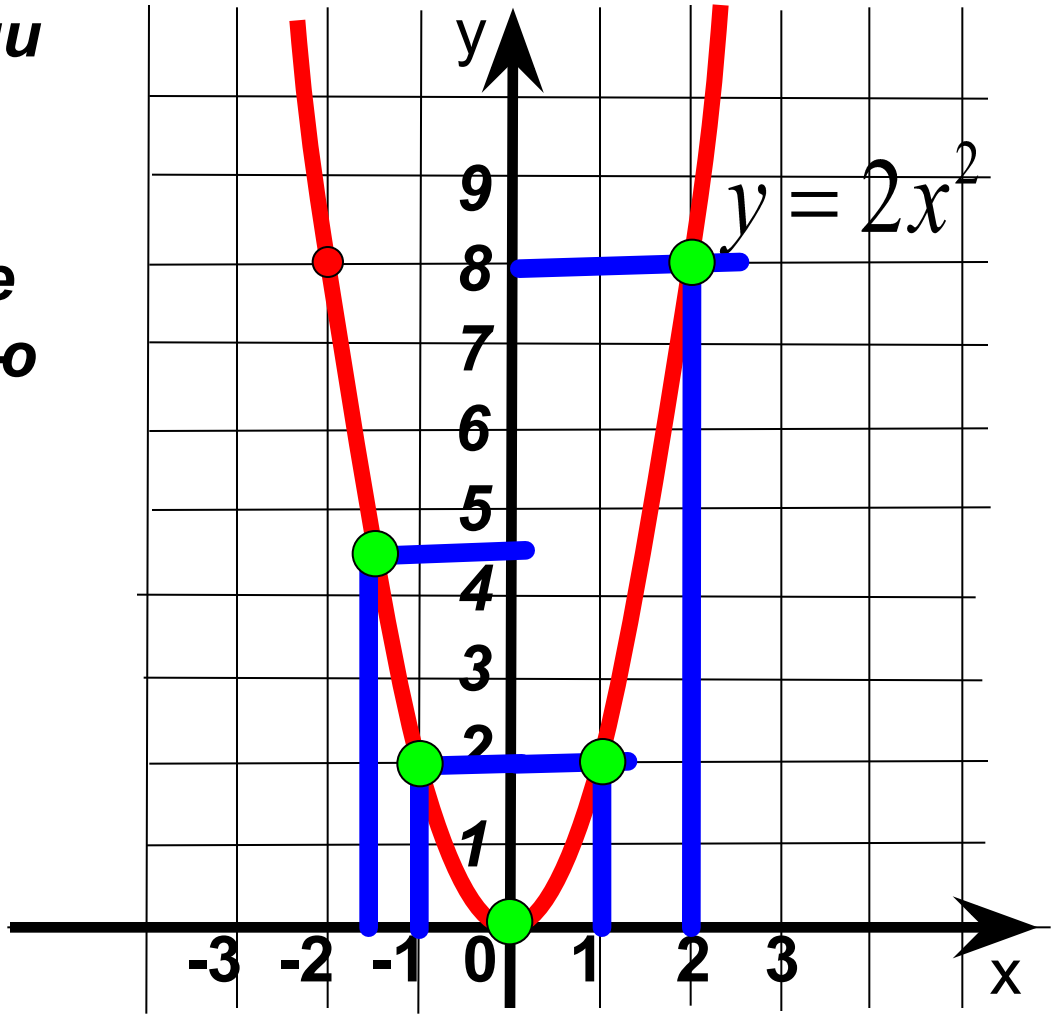

По графику функции $y=2x^2$ найдите значение функции, соответствующее заданному значению аргумента:

1) 0 y=0

2) 1 y=2

3) -1 y=2

4) 2 y=8

4) -1,5 y=4,5

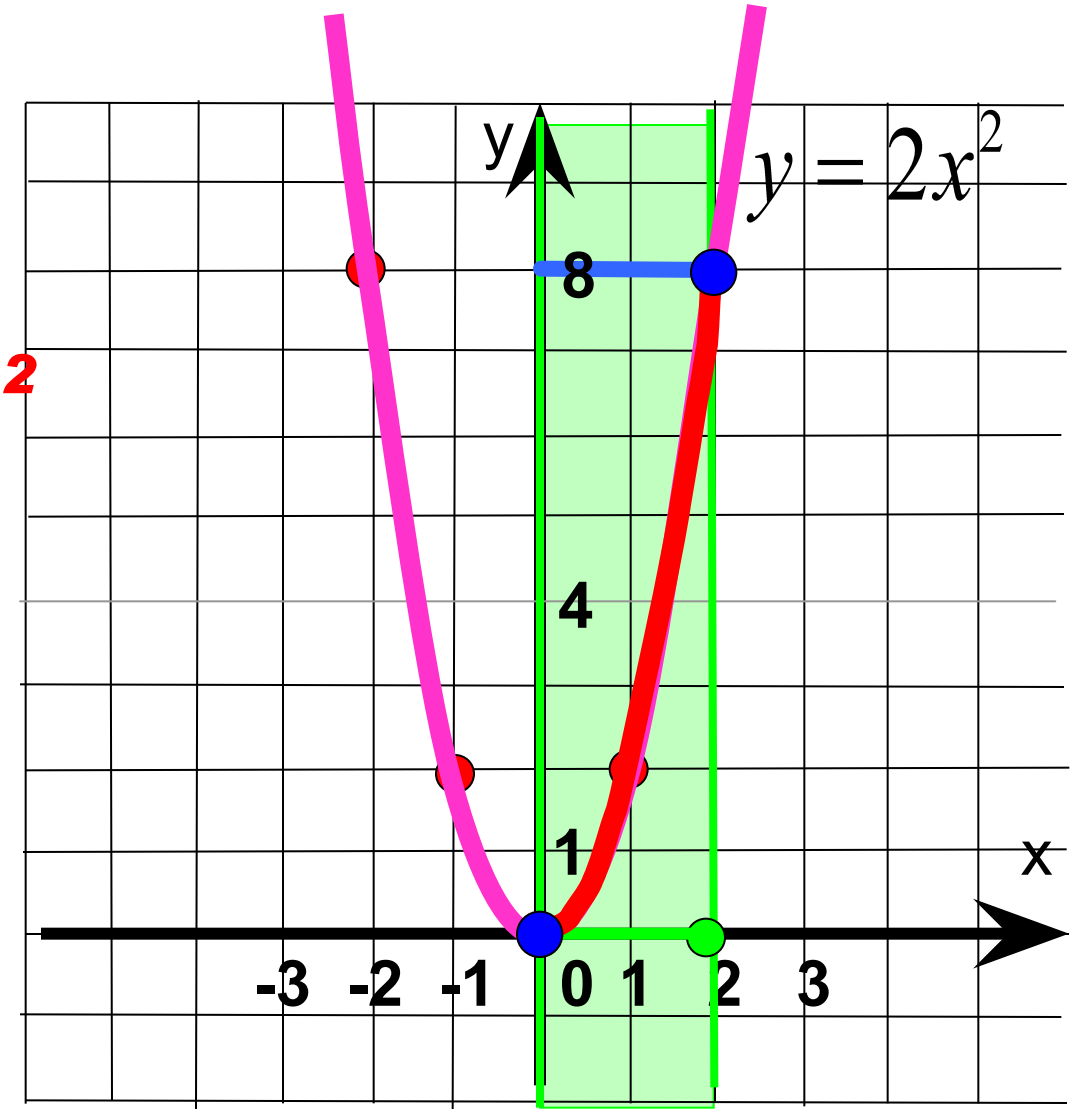

Найдите $y_{наиб.}$ и $y_{наим.}$ функции $y=2x^2$ на отрезке

$$[0;2]$$

$y_{наиб.}=8$

$y_{наим.}=0$

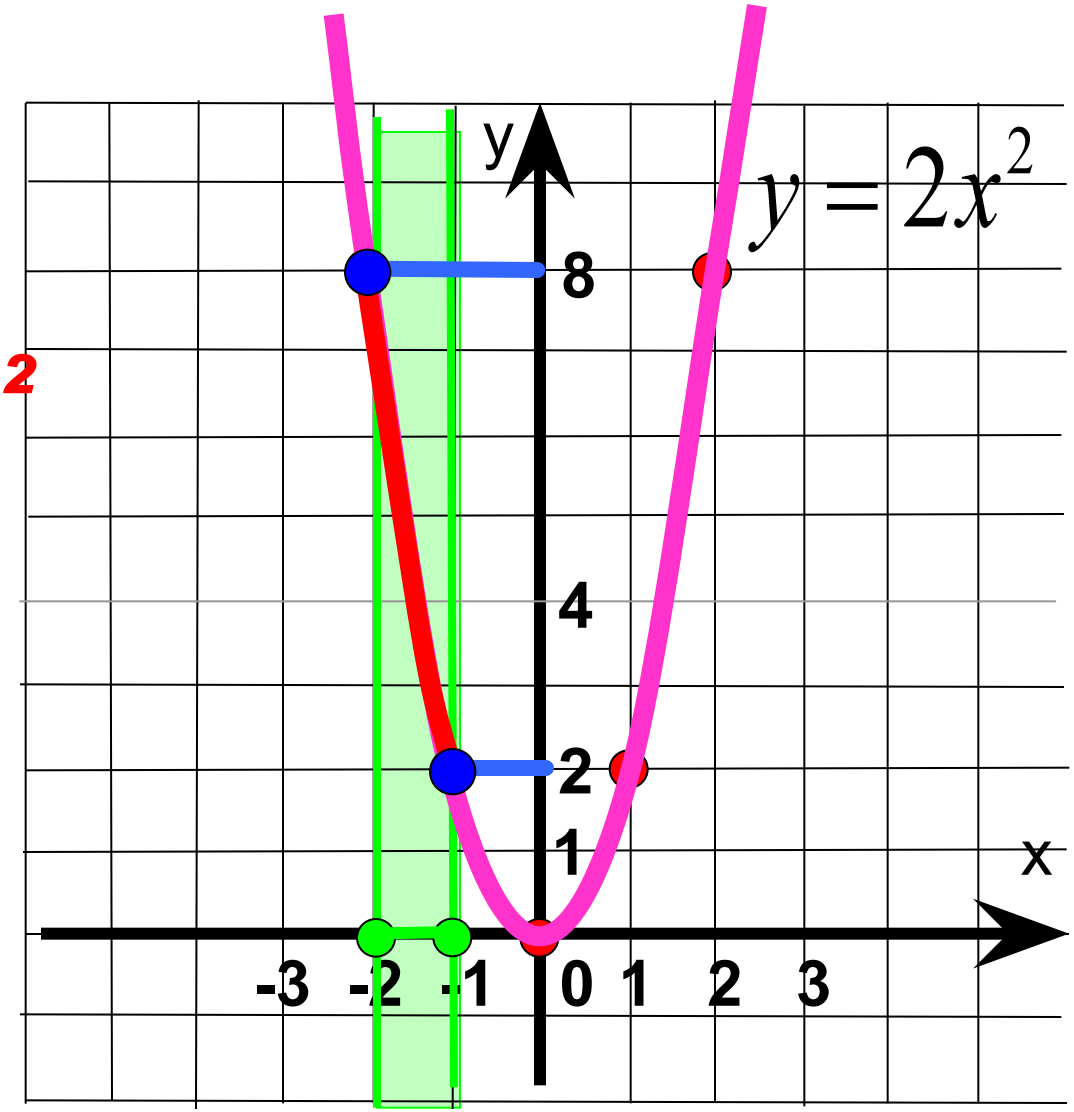

Найдите $y_{наиб.}$ и $y_{наим.}$ функции $y=2x^2$ *на отрезке*

$$[-2;-1]$$

$y_{наиб.}=8$

$y_{наим.}=2$

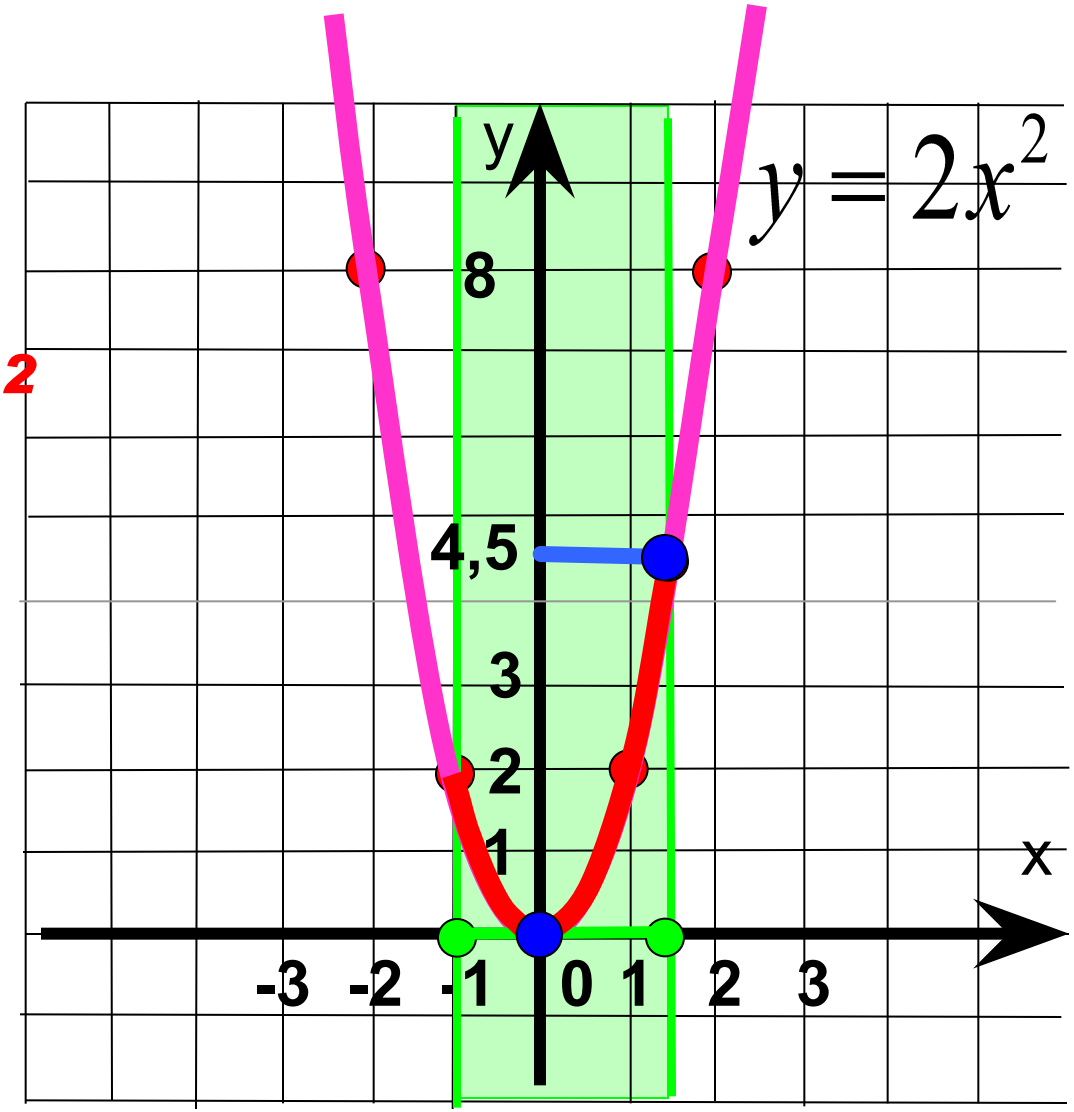

Найдите $y_{наиб.}$ и $y_{наим.}$ функции $y=2x^2$ на отрезке

$$[-1;1,5]$$

$y_{наиб.}=4,5$

$y_{наим.}=0$

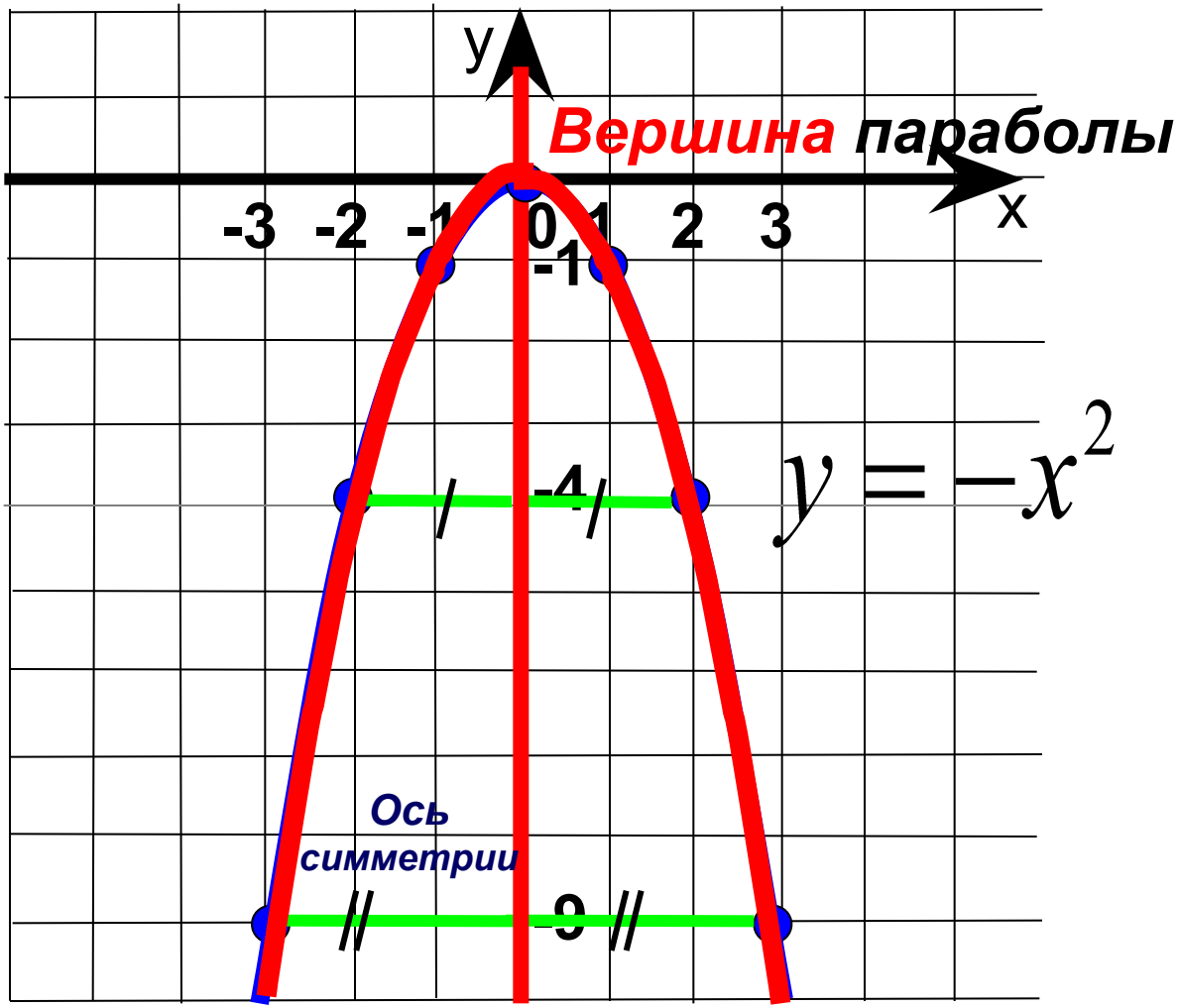

Построим график функции $y=-x^2$ для этого значения аргумента (x) выберем сами, а значения функции (y) вычислим по формуле $y=-x^2$.

$y=-x^2$

x	0	1	2	3	-1	-2	-3
y	0	-1	-4	-9	-1	-4	-9

Графиком является ***парабола***
Точка (0;0) – ***вершина параболы***
Ветви направлены ***вниз***
Ось y- ***ось симметрии***

График функции $y=ax^2$ симметричен графику функции $y=-ax^2$ относительно оси Ox.

Если $a>0$, то ветви параболы направлены…

Если $a<0$, то ветви параболы направлены…

Постройте график функции:

$$y = -2x^2$$

x	- 2	-1	0	1	2
y	-8	-2	0	-2	-8

Постройте график функции:

$$y = -0,5x^2$$

x	- 3	- 2	-1	0	1	2	3
y	-4,5	-2	-0,5	0	-0,5	-2	-4,5

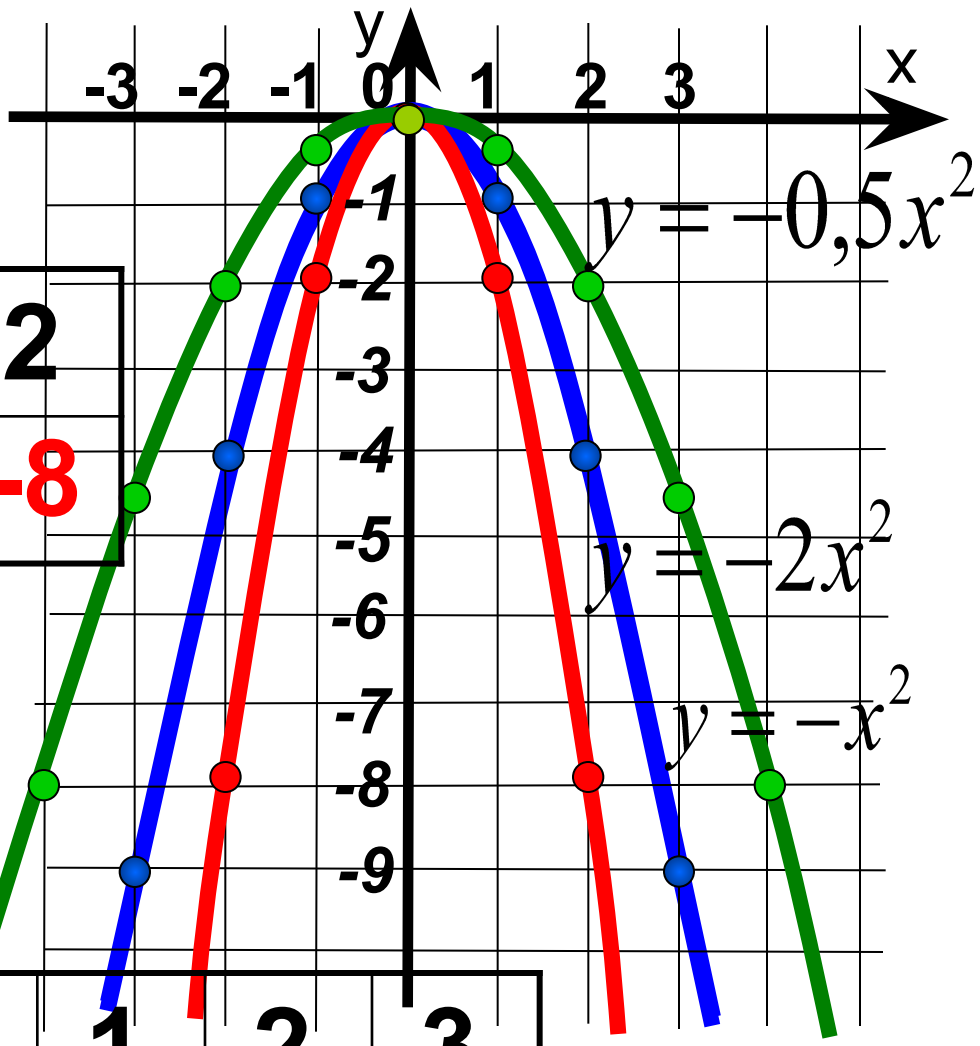

График функции $y=\frac{1}{a}\cdot x^2$ может быть получен из графика функции $y=x^2$ путем сжатия его вдоль оси Оу в а раз (а-натуральное число).

Свойства функции $y=ax^2$ $(a<0)$:

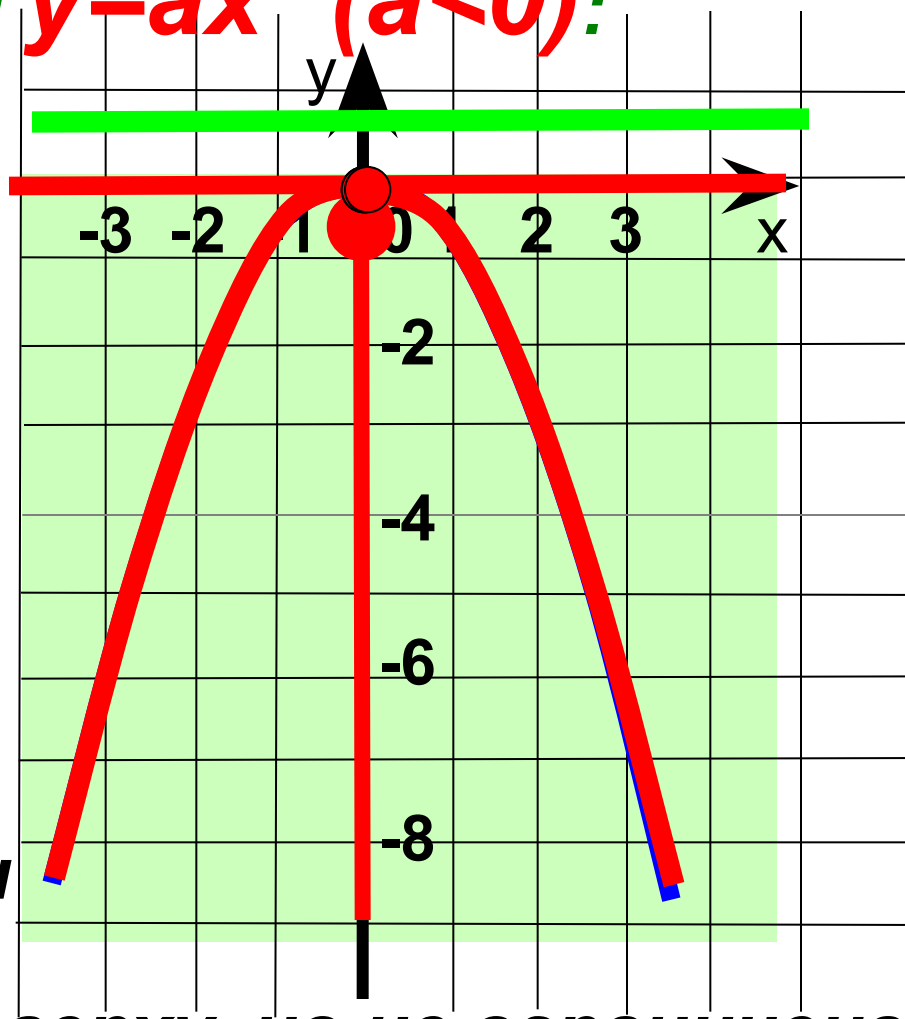

1. Область определения $D(y)=(-\infty;+\infty)$

2. Область значений $E(y)=[0;+\infty)$

3. $y=0$, если $x=0$

$y<0$, если

$x \in (-\infty;0) \cup (0;+\infty)$

4. Функция возрастает при $x \in (-\infty;0]$

Функция убывает при $x \in [0;+\infty)$

5. Ограниченность

Функция ограничена сверху, но не ограничена снизу.

6. $y_{наиб.}=0$ $y_{наим.}=$ НЕТ

7. Непрерывность

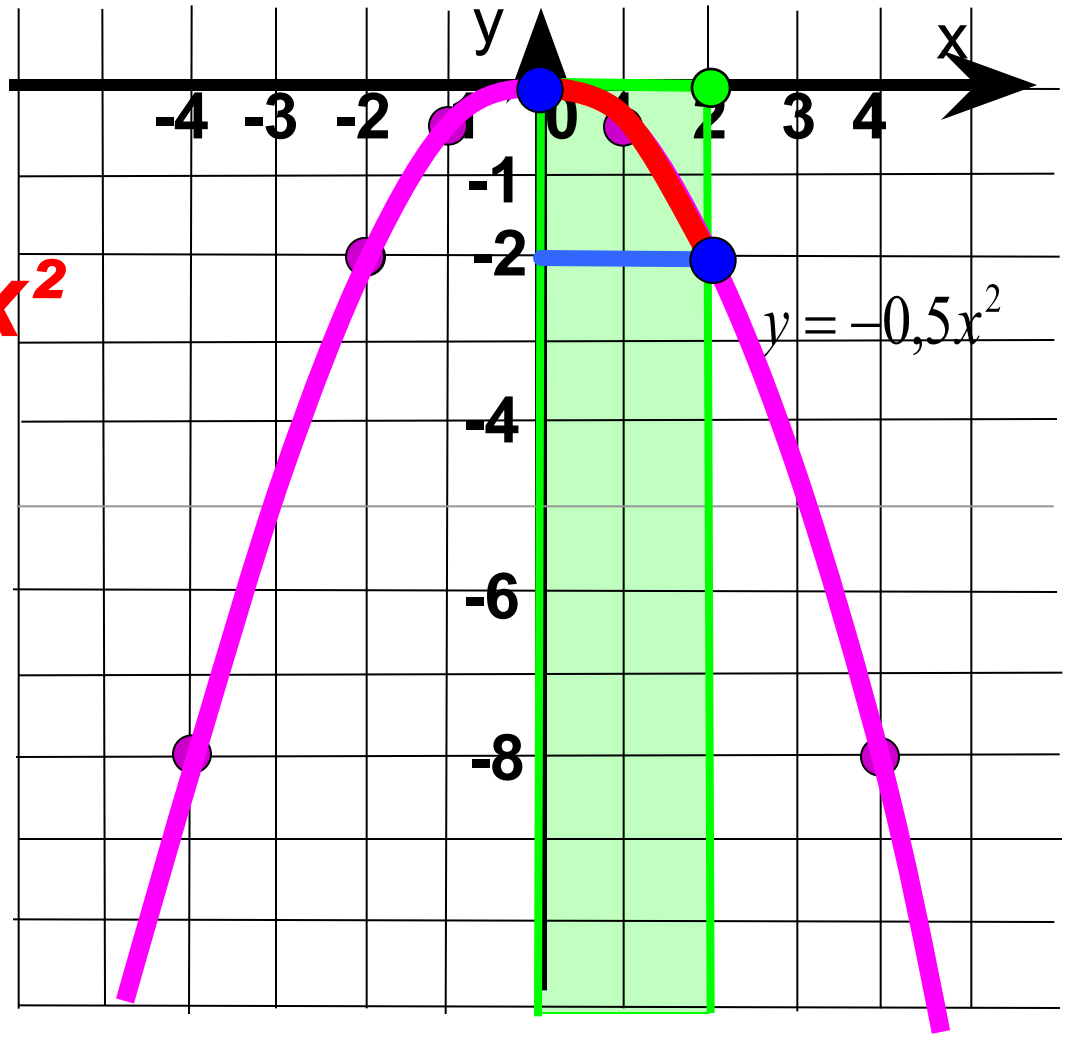

Найдите $y_{наиб.}$ и $y_{наим.}$ функции $y=-0,5x^2$ на отрезке

$$[0;2]$$

$y_{наиб.}=0$

$y_{наим.}=-2$

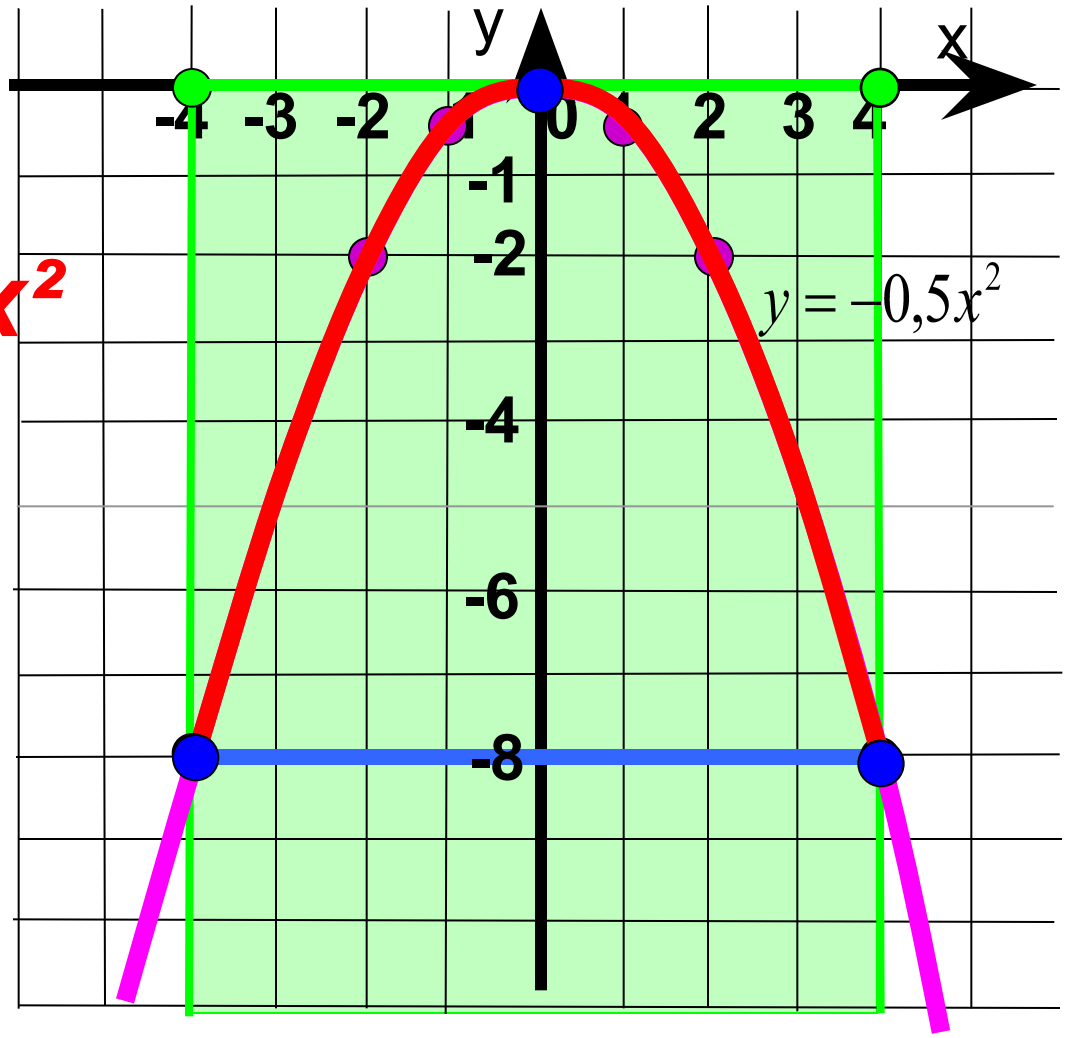

Найдите $y_{наиб.}$ и $y_{наим.}$ функции $y=-0,5x^2$ на отрезке

$$[-4;4]$$

$y_{наиб.}=0$

$y_{наим.}=-8$

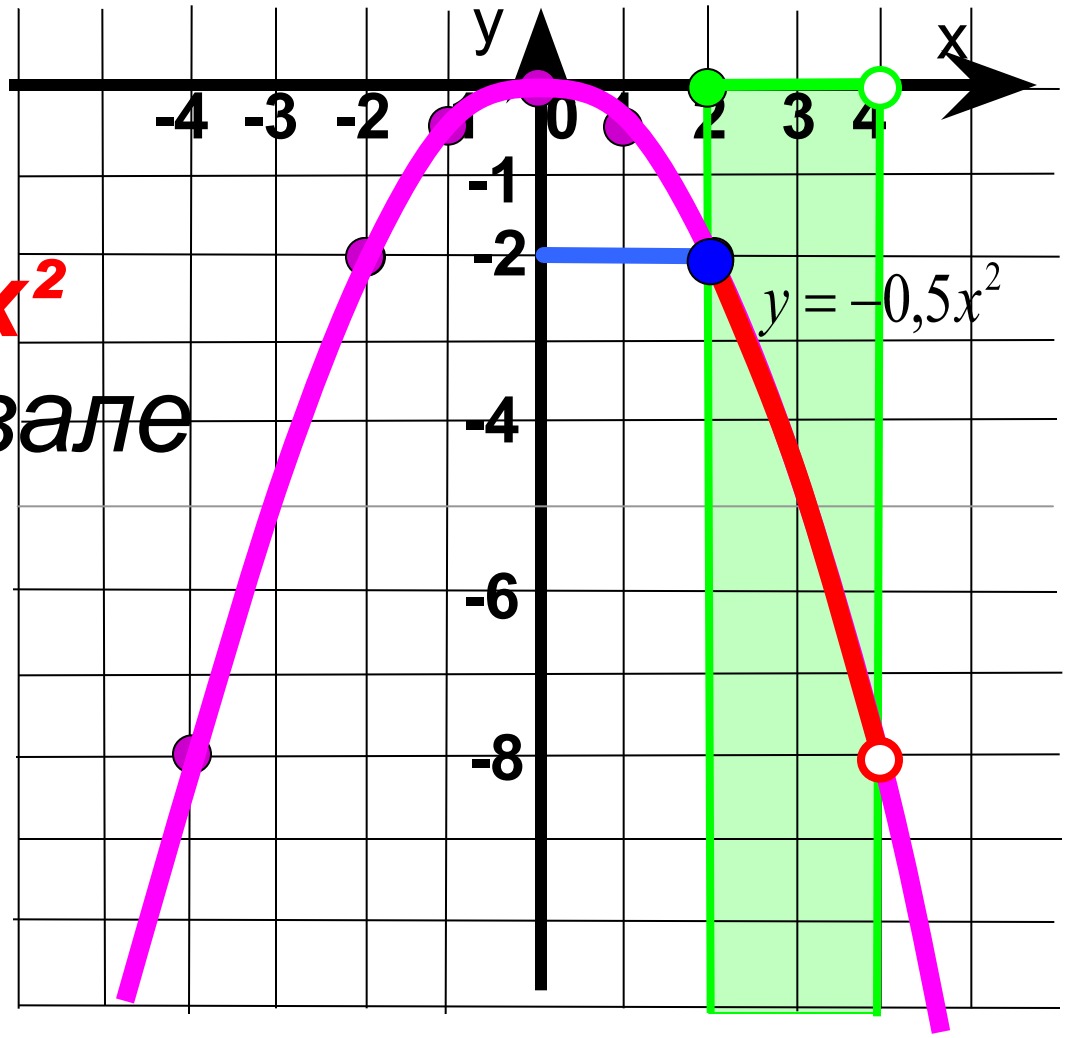

Найдите $y_{наиб.}$ и $y_{наим.}$ функции $y=-0,5x^2$ на полуинтервале

$$(2;4]$$

$y_{наиб.}=-2$

$y_{наим.}=$НЕТ

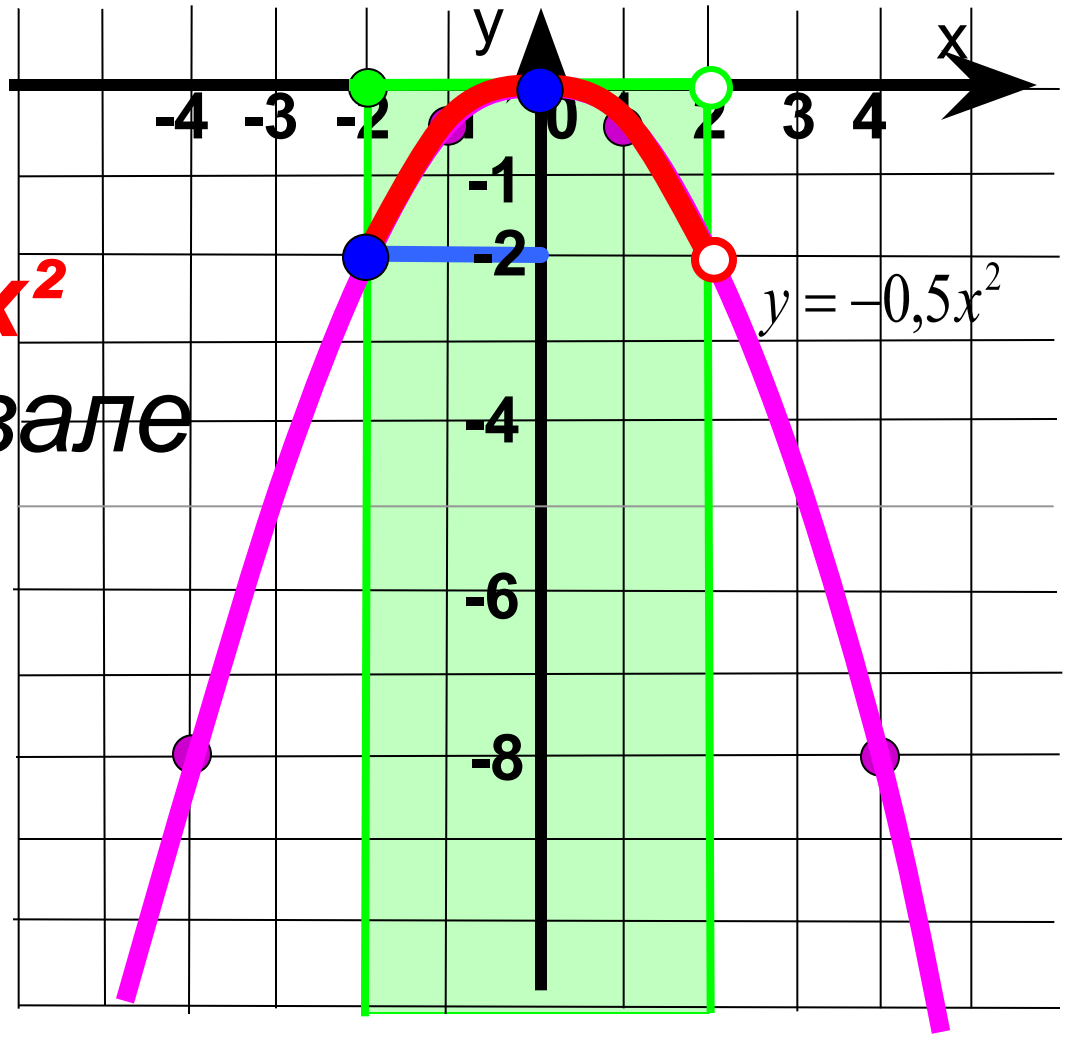

Найдите $y_{наиб.}$ и $y_{наим.}$ функции $y=-0,5x^2$ на полуинтервале

$$[-2;2)$$

$y_{наиб.}=0$

$y_{наим.}=-2$

Решить графически уравнение:

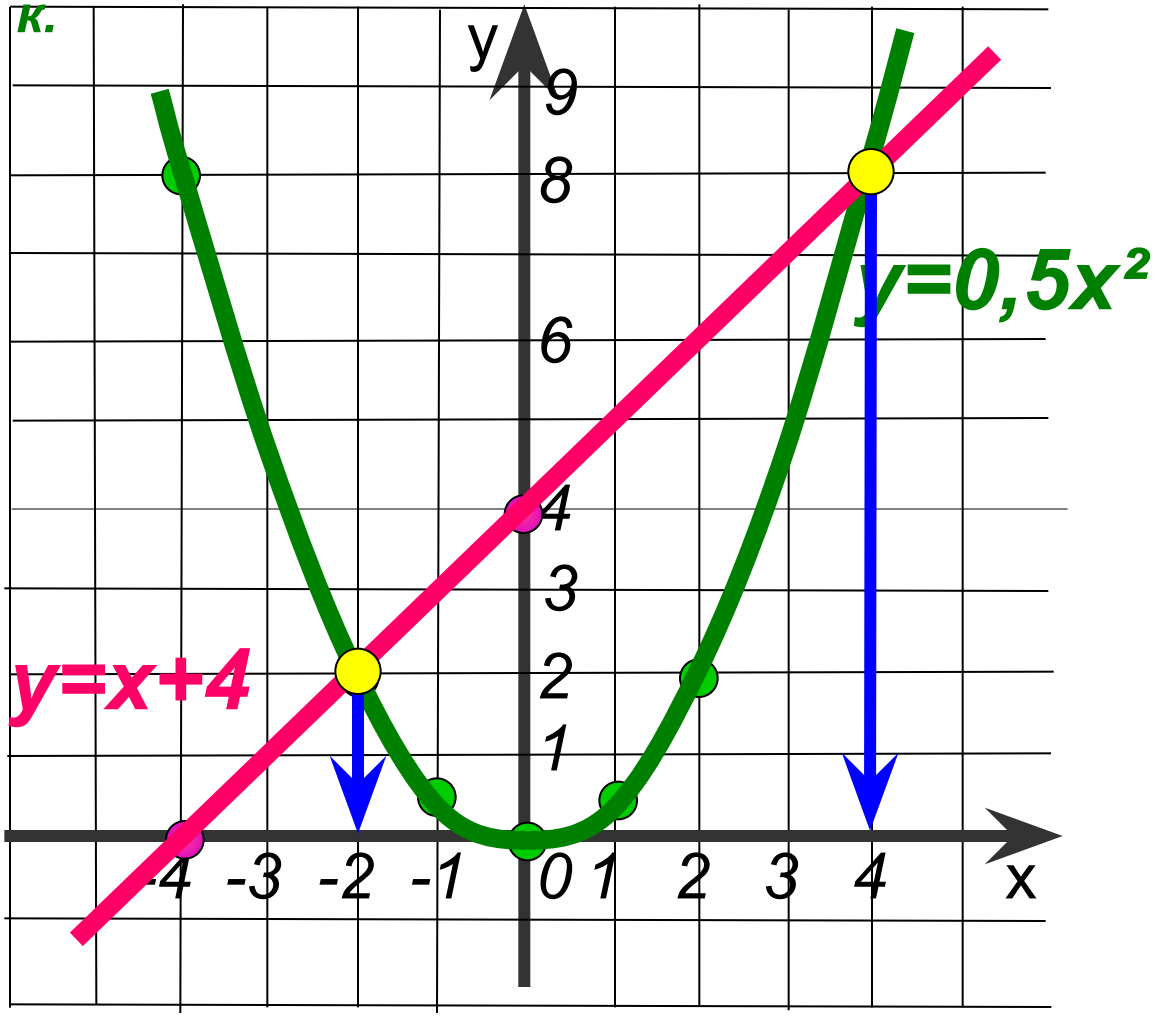

$$0{,}5x^2=x+4$$

1 Построим в одной с. к. графики функций:

$y=0{,}5x^2$

x	0	±1	±2	±4
y	0	0,5	2	8

$y=x+4$

x	0	-4
y	4	0

2 Найдём абсциссы точек пересечения графиков

3 ОТВЕТ: $x=-2,\ x=4$

Решить графически уравнение:

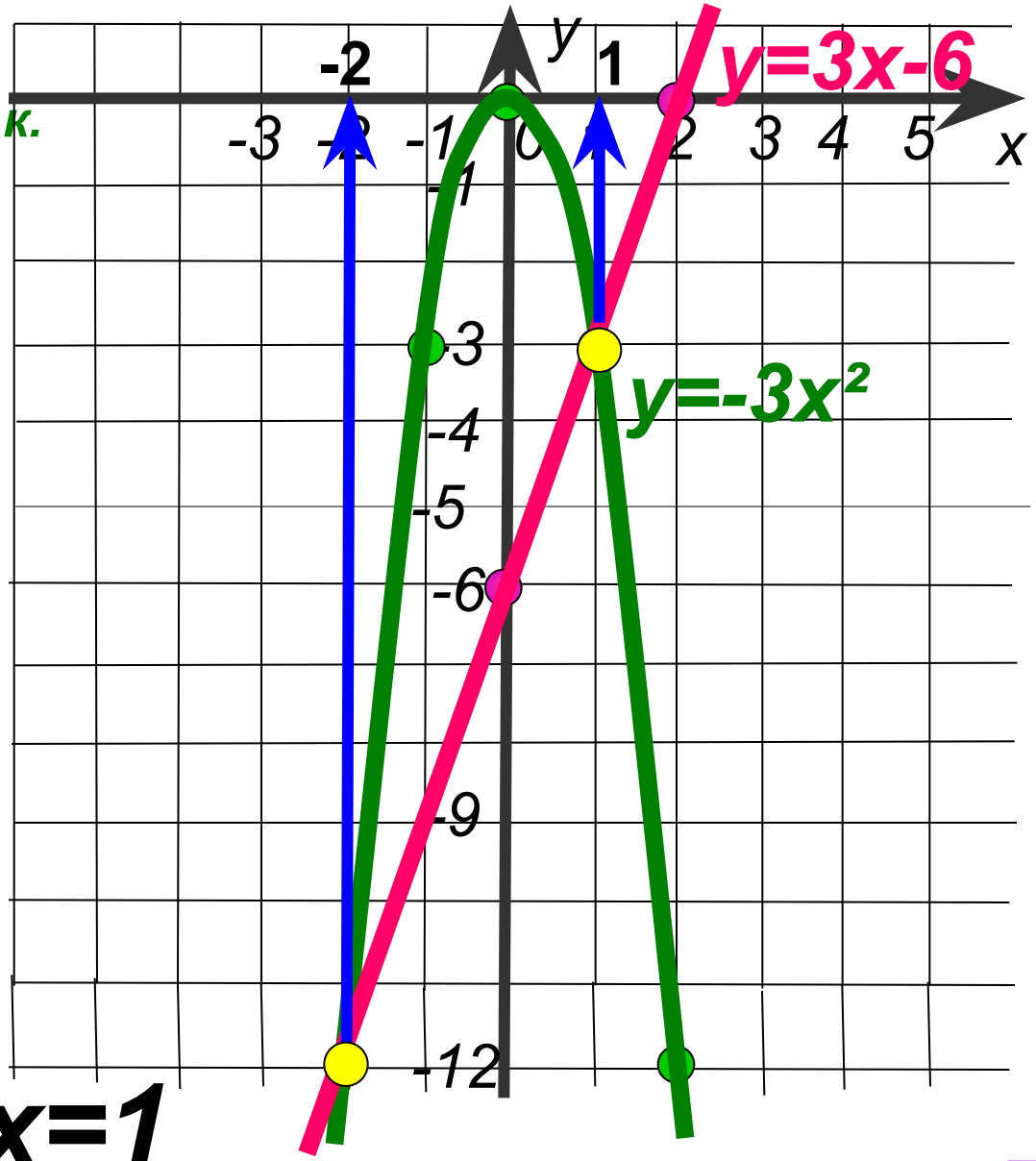

$-3x^2=3x-6$

1 Построим в одной с. к. графики функций:

$y=-3x^2$

x	0	±1	±2
y	0	-3	-12

$y=3x-6$

x	0	2
y	-6	0

2 Найдём абсциссы точек пересечения графиков

3 ОТВЕТ: $x=-2,\ x=1$

Решить графически уравнение:

$-0,5x^2=0,5x+3$

1

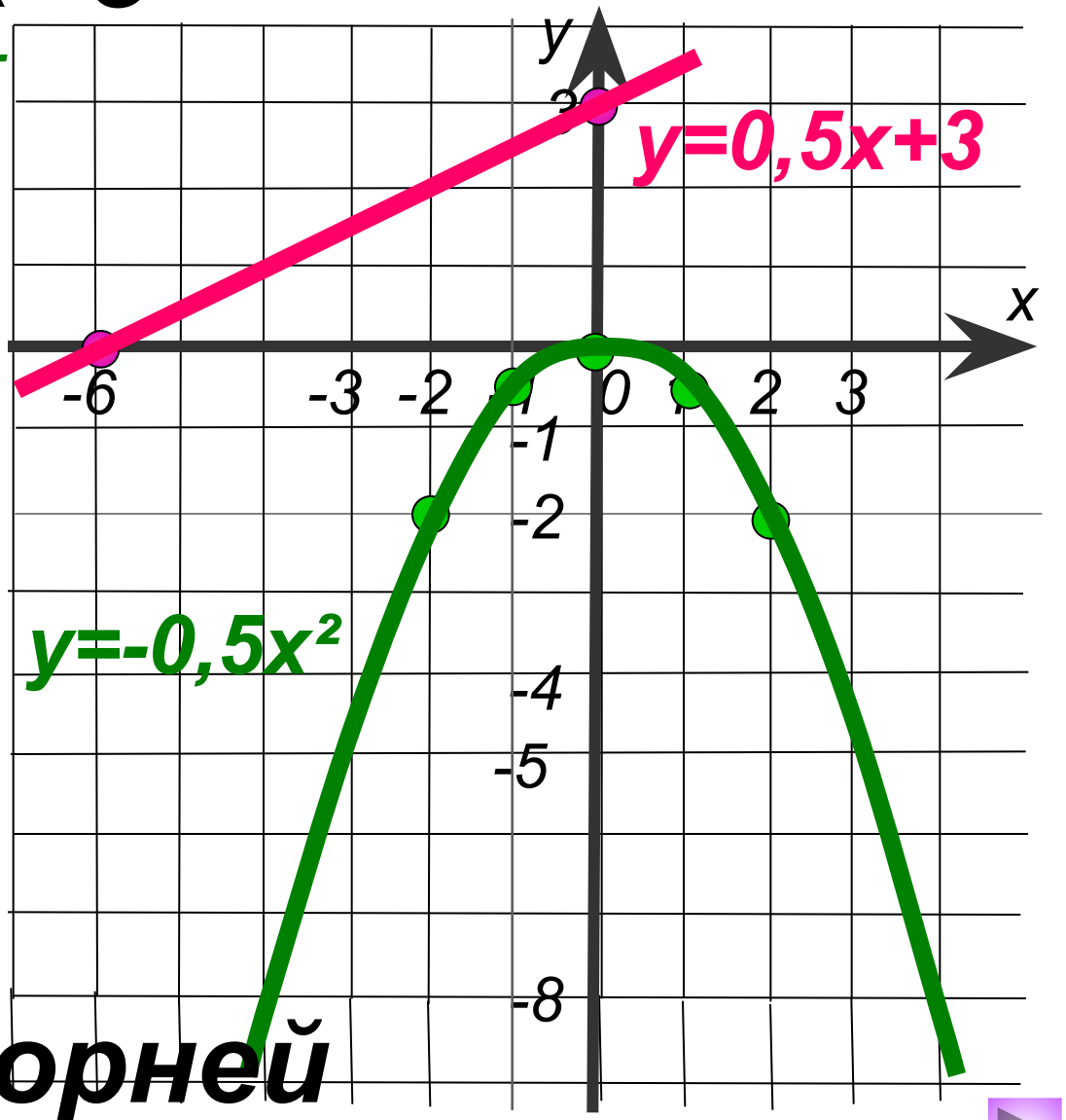

Построим в одной с. к. графики функций:

$y=-0,5x^2$

x	0	±1	±2
y	0	-0,5	-2

$y=0,5x+3$

x	0	-6
y	3	0

2 Найдём абсциссы точек пересечения графиков

Нет точек пересечения

3 ОТВЕТ: **Нет корней**

Решить графически систему уравнений:

$$\begin{cases} y+x^2=0 \\ 2x-y-3=0 \end{cases}$$

Преобразование

$$\begin{cases} y=-x^2 \\ y=2x-3 \end{cases}$$

1

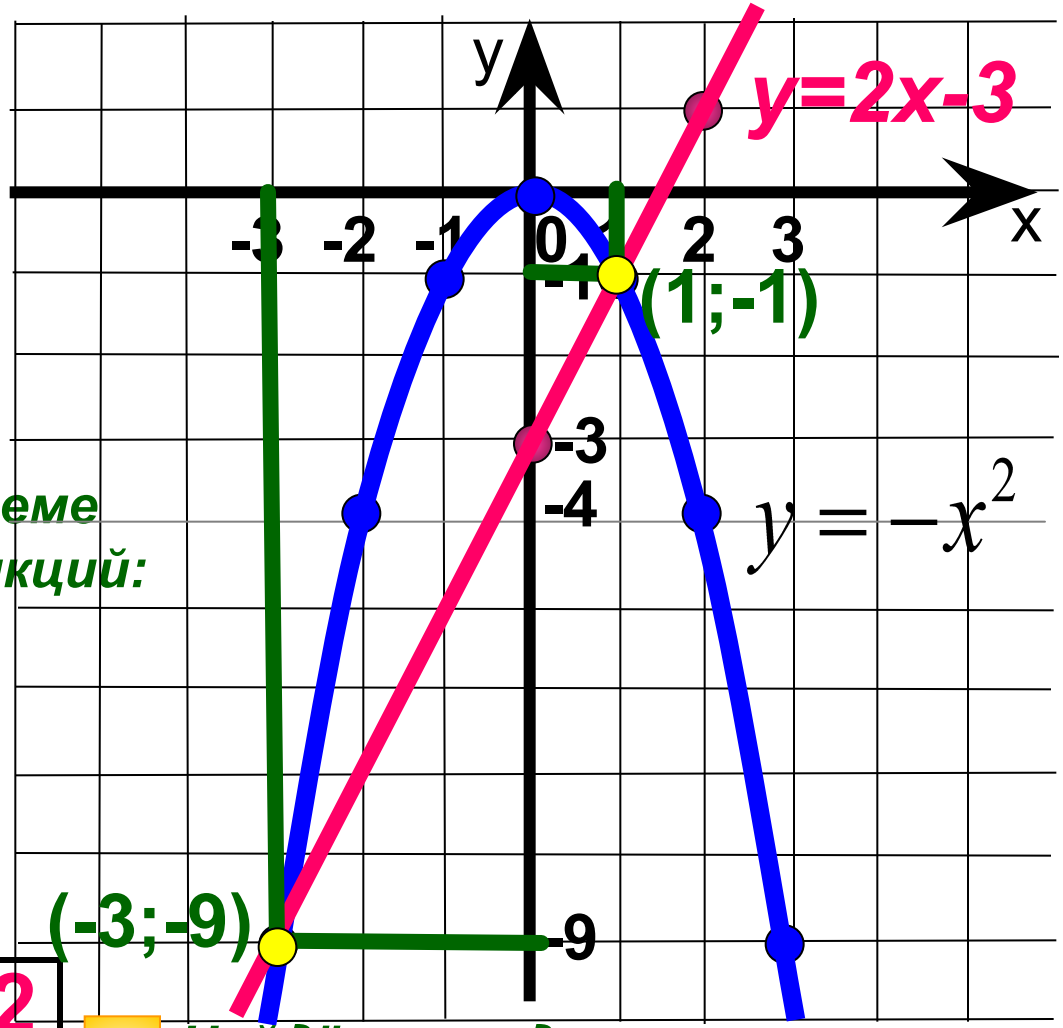

Построим в одной системе координат графики функций:

$y=-x^2$

x	0	±1	±2	±3
y	0	-1	-4	-9

$y=2x-3$

x	0	2
y	-3	1

2 Найдём координаты точек пересечения графиков

3 ОТВЕТ: (1;-1),(-3;-9)

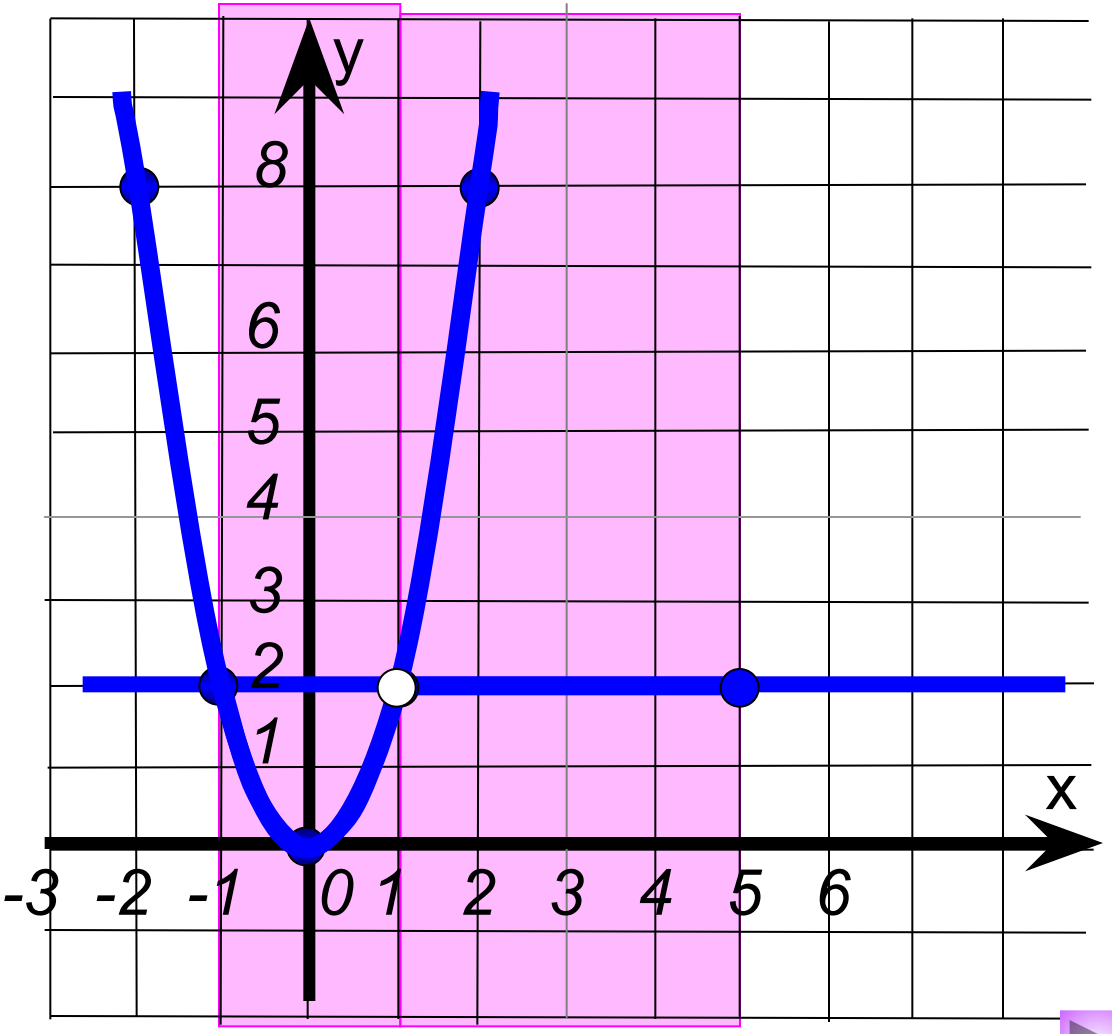

Постройте график функции

$$f(x)=\begin{cases} 2x^2, \text{если } -1\le x\le 1 \\ 2, \text{если } 1<x\le 6 \end{cases}$$

и опишите её свойства.

$$f(x)=\begin{cases}2x^2, \text{если } -1\le x\le 1\\ 2, \text{если } 1<x\le 5\end{cases}$$

$y=2x^2$

x	0	±1	±2
y	0	2	8

$-1 \le x \le 1$

$y=2$

x	1	6
y	2	2

$1 < x \le 5$

Свойства функции:

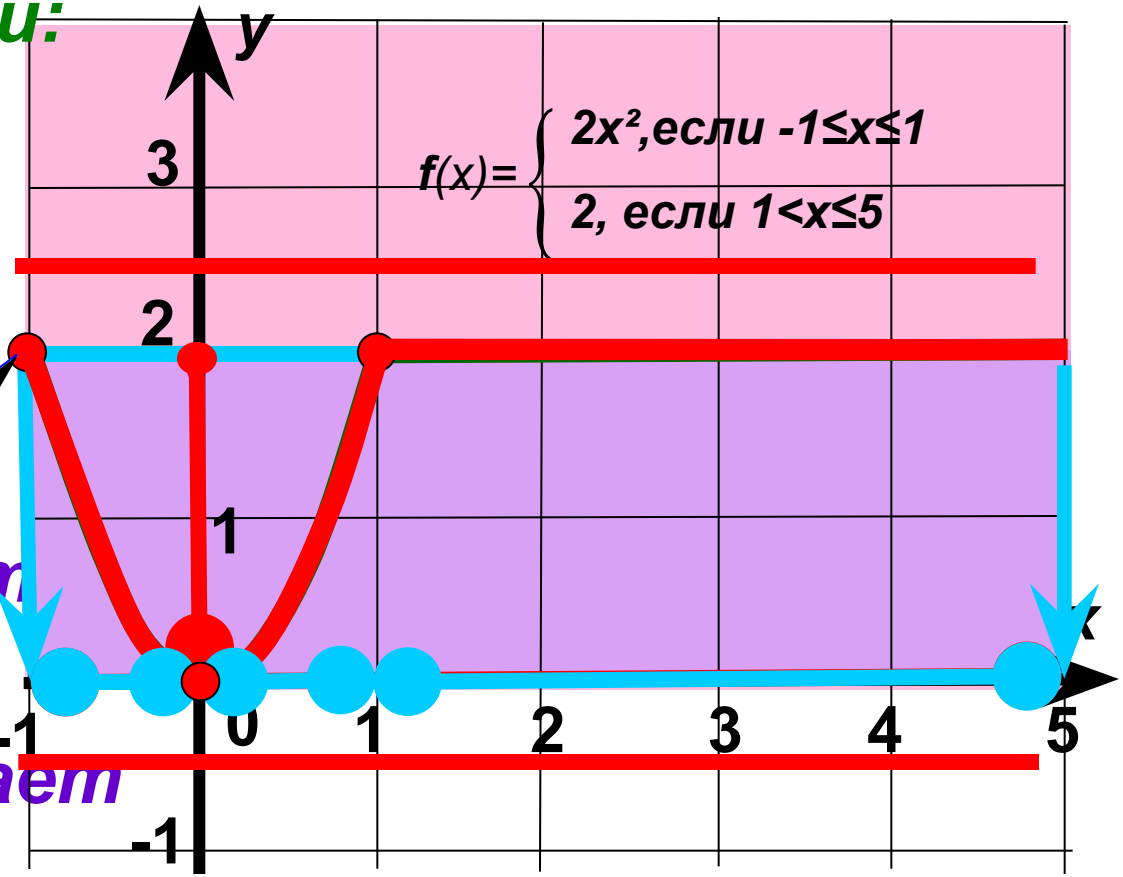

1. Область определения $D(f)=[-1;5]$
2. Область значений $E(f)=[0;2]$
3. $y=0$, если $x=0$

   $y>0$, если

   $x\in[-1;0)\cup(0;5]$
4. Функция убывает

   при $x\in[-1;0]$

   Функция возрастает

   при $x\in[0;1]$

   Функция постоянна

   при $x\in[1;5]$
5. Функция ограничена сверху и снизу.
6. $y_{наим.}=0$ $y_{наиб.}=2$
7. Непрерывна