В гостях у гномов

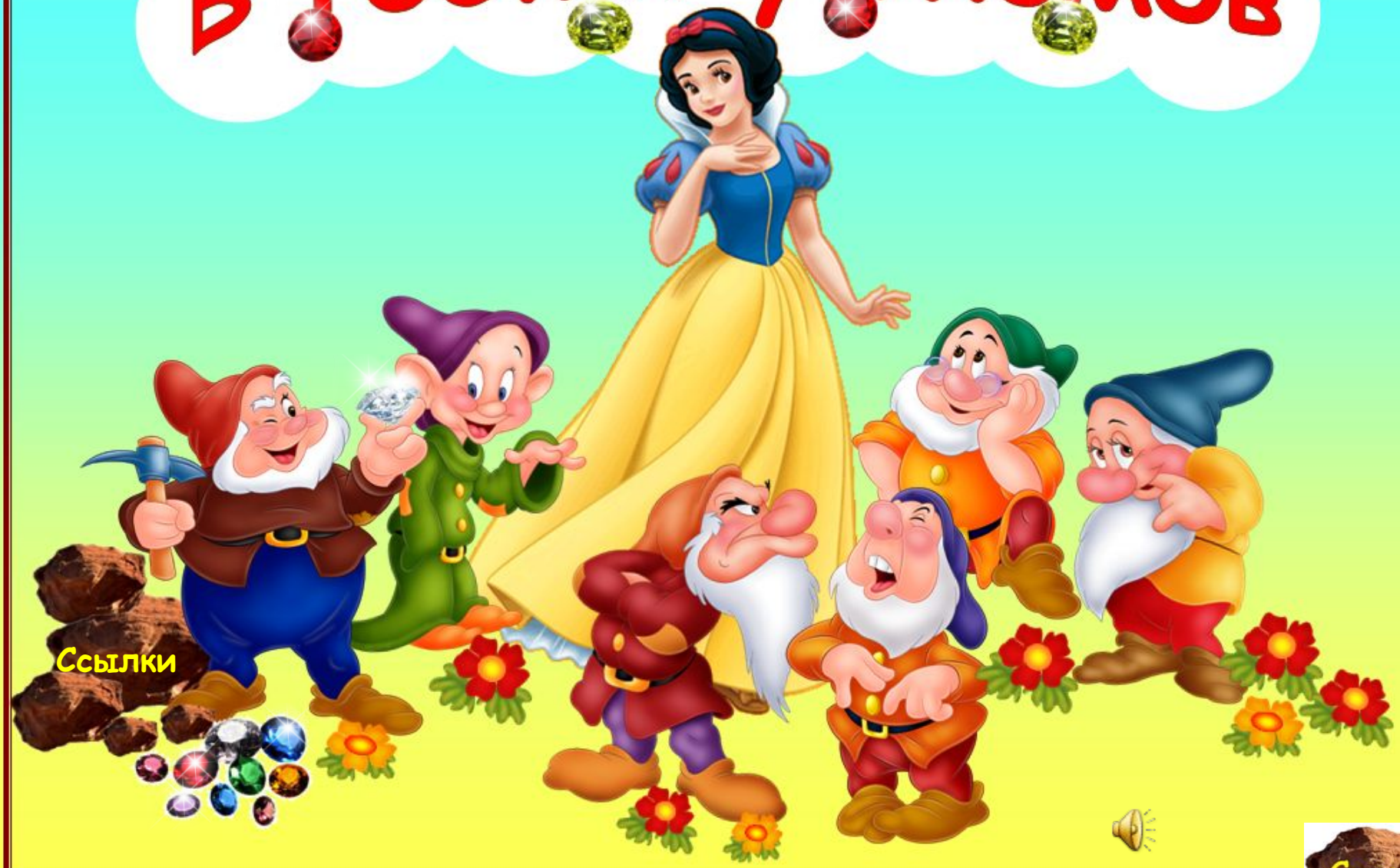

Ссылки

Старт

Галкина Инна Анатольевна, учитель начальных классов высшей квалификационной категории

Выбери игру

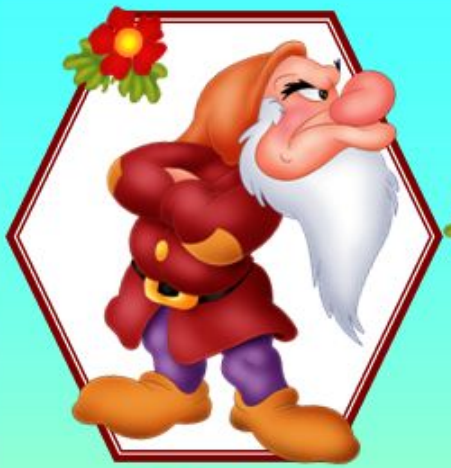

Ворчун

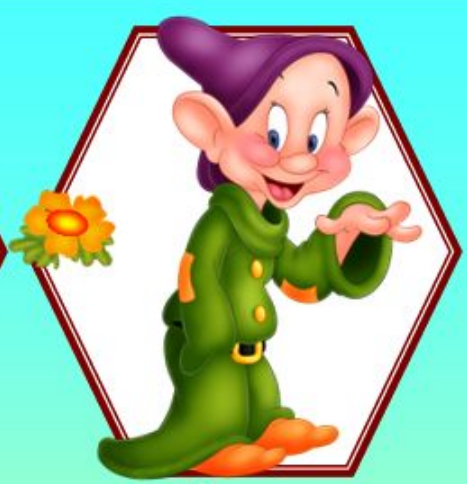

Простак

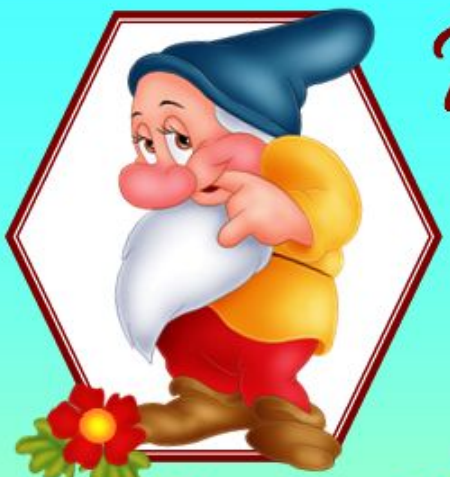

Тихоня

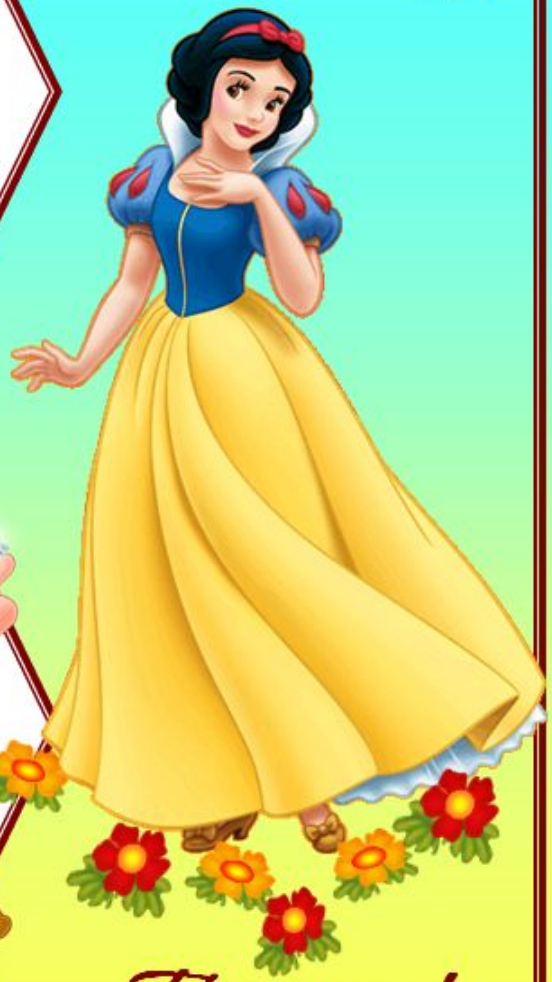

Белоснежка

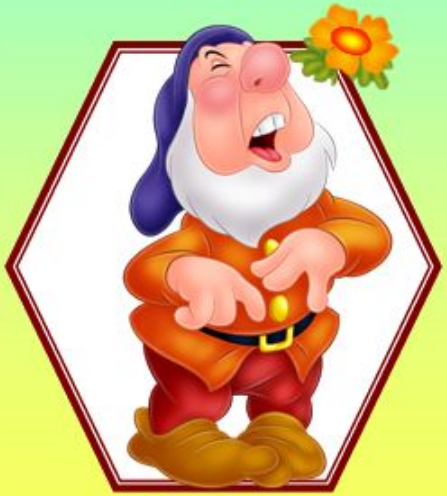

Чихун

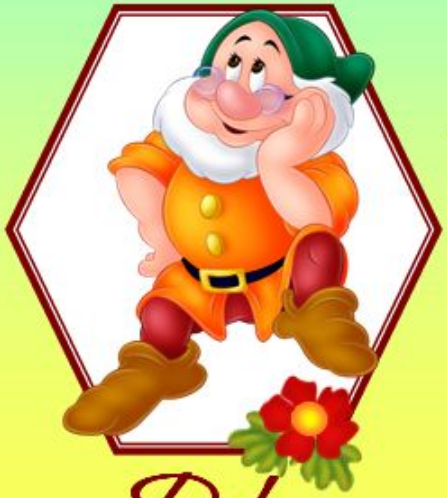

Док

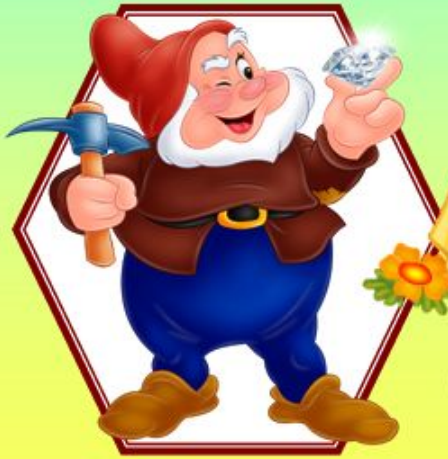

Весельчак

В конец

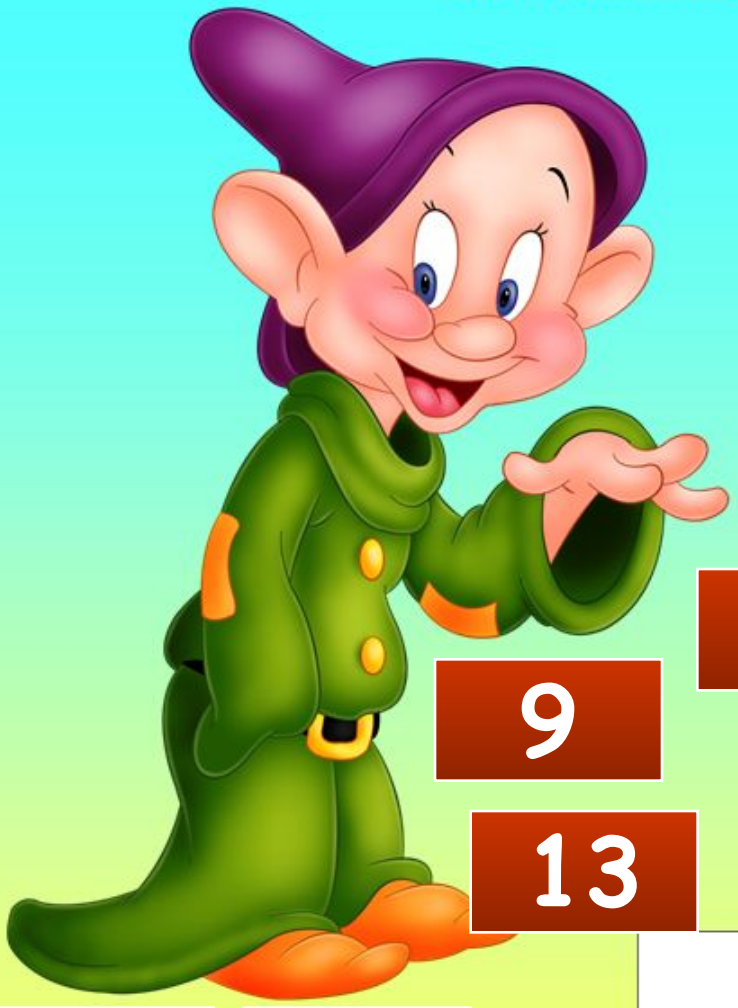

12 6 16 18

3 0 15 20

5 7 2 14

11 19 10

9 1

13 4

17 8

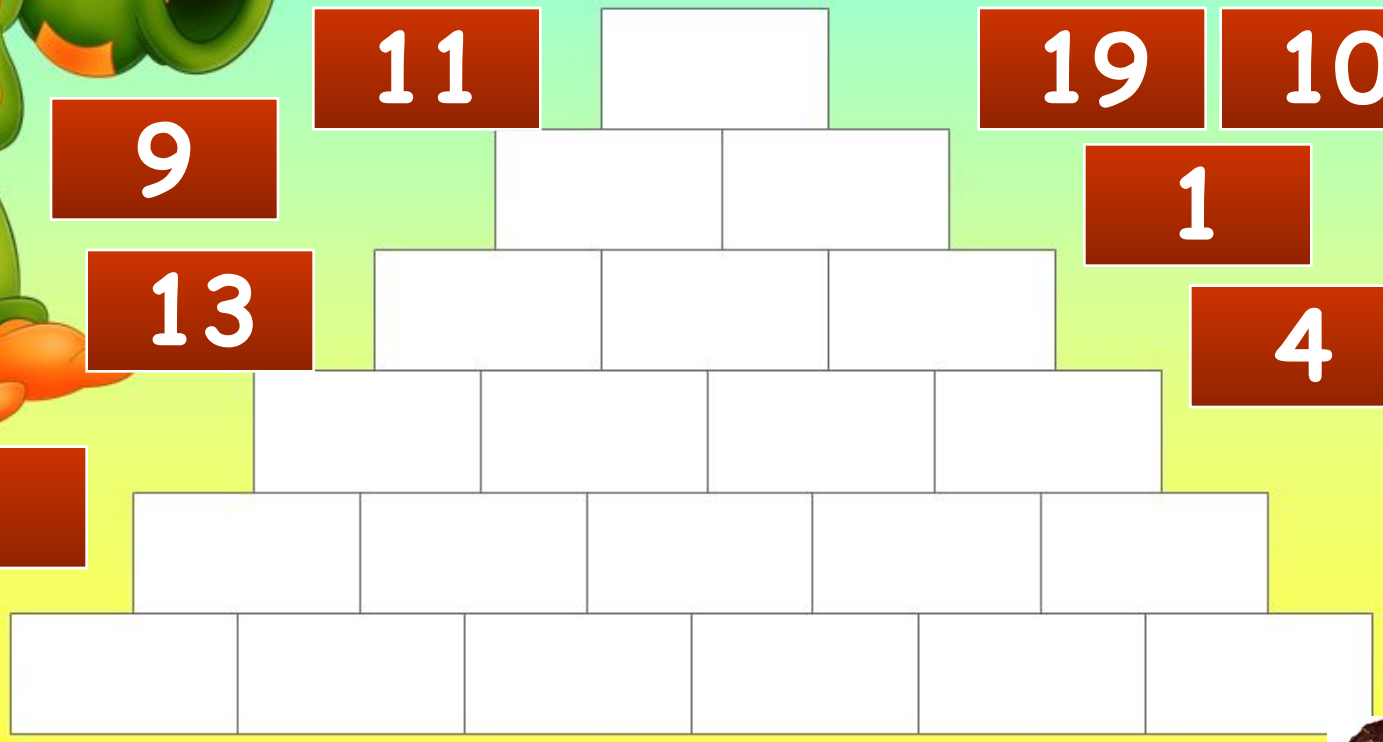

Меню

Вперёд

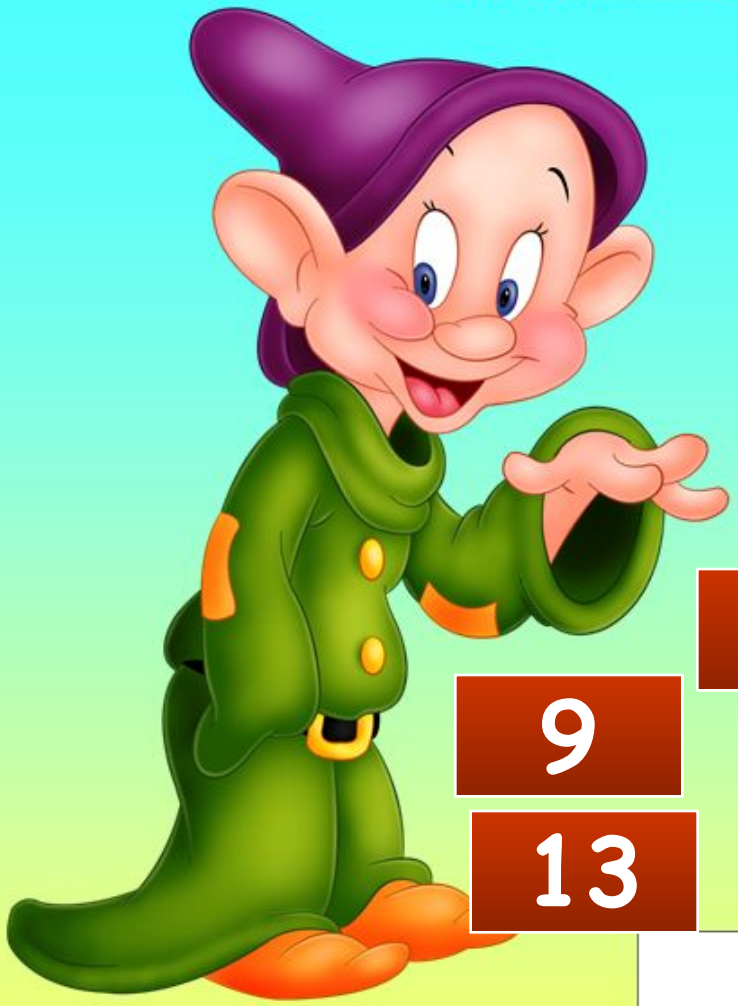

12 6 16 18

3 0 15 20

5 7 2 14

11 19 10

9 1

13 4

17 8

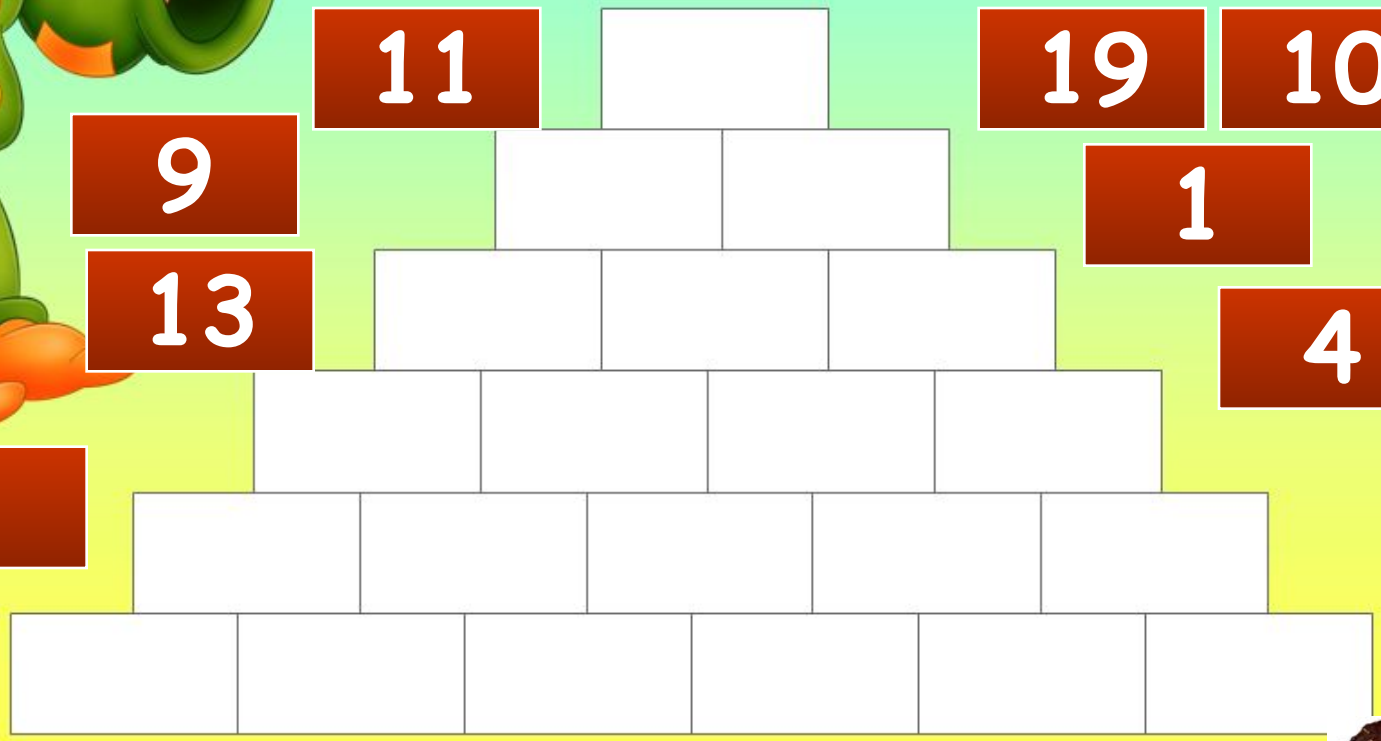

Меню

Вперёд

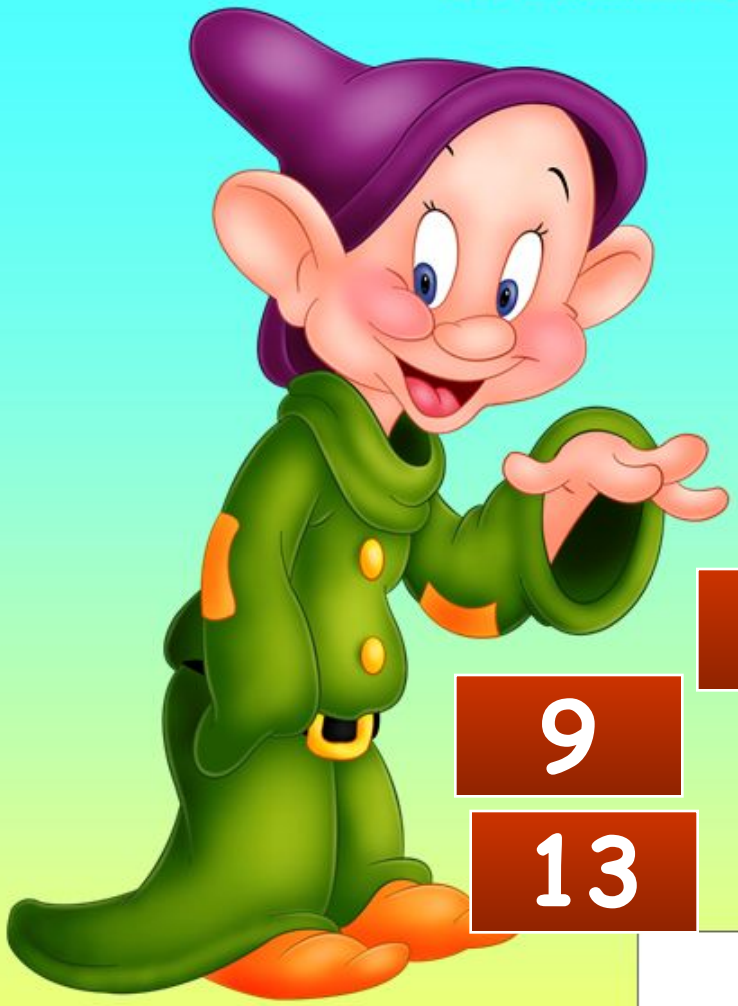

12 6 16 18

3 0 15 20

5 7 2 14

11 19 10

9 1

13 4

17 8

Меню

Галкина Инна Анатольевна, учитель начальных классов высшей квалификационной категории

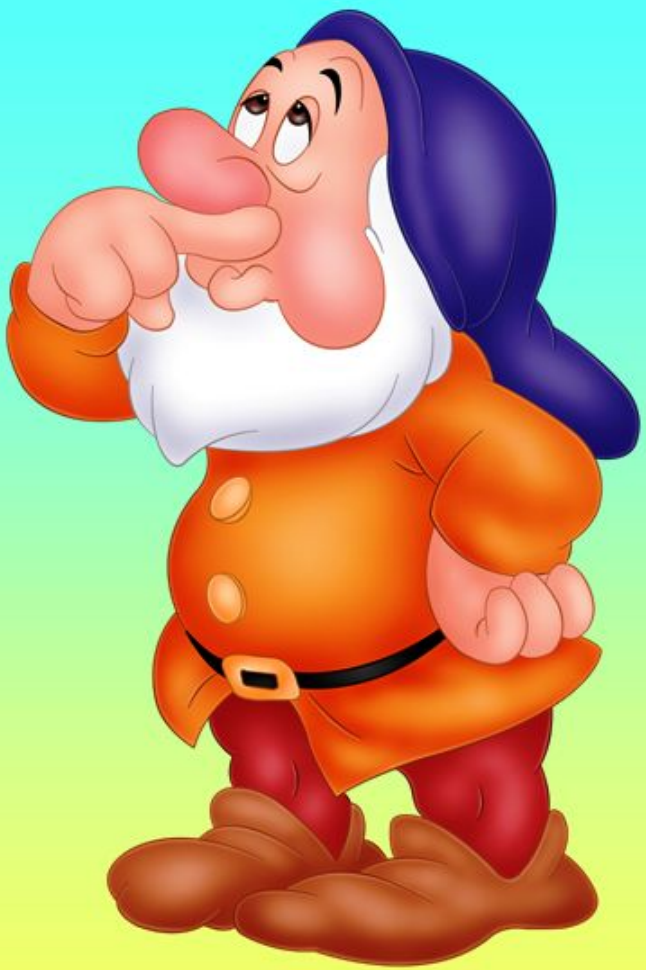

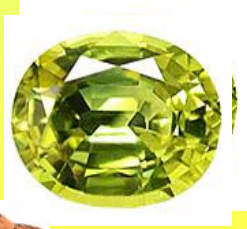

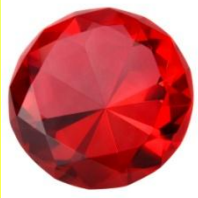

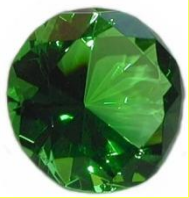

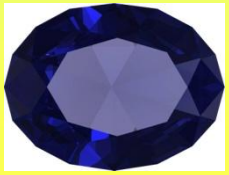

Меню

Вперёд

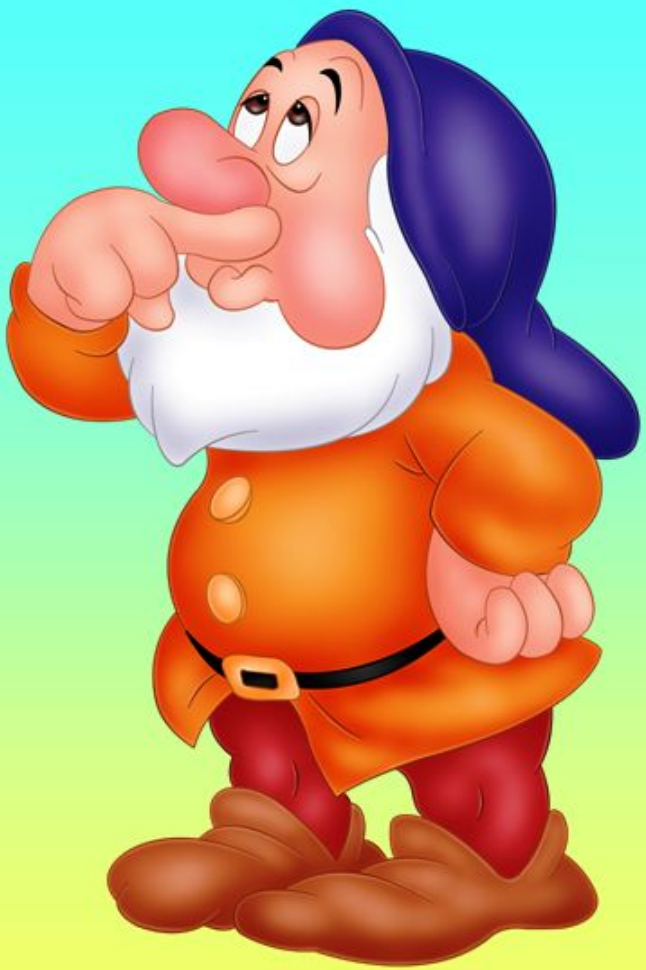

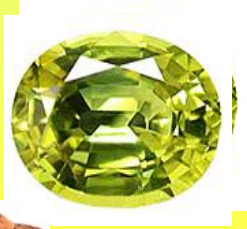

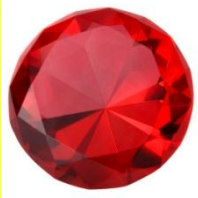

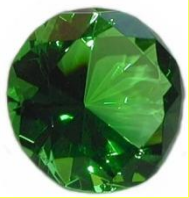

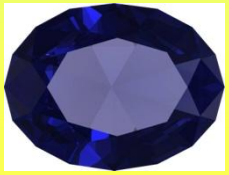

Меню

Вперёд

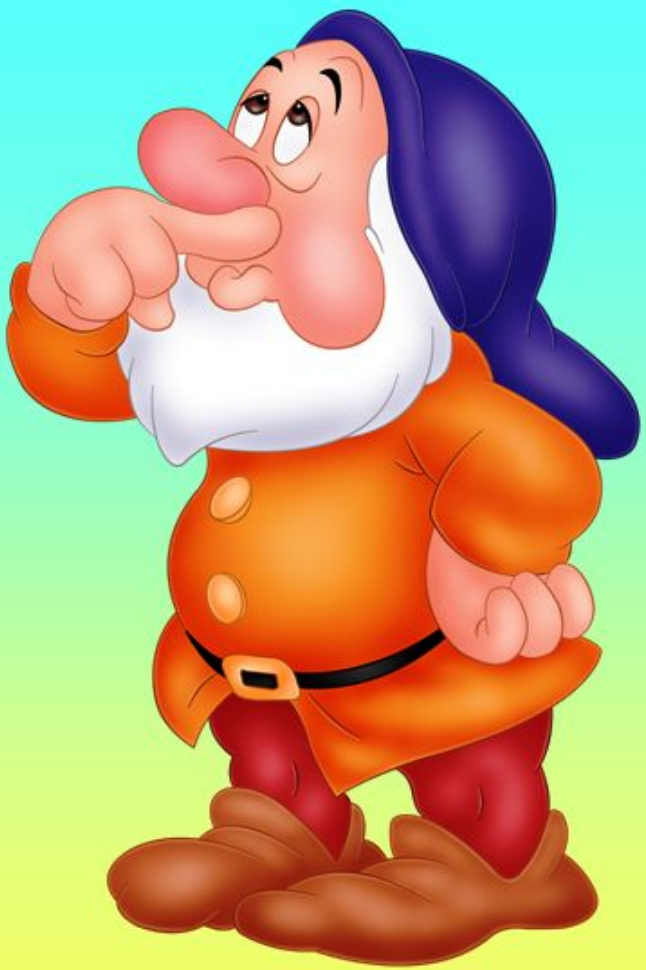

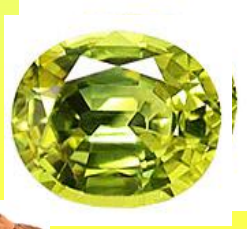

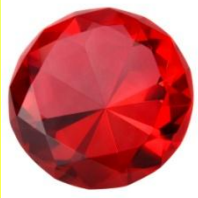

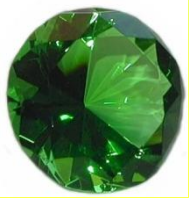

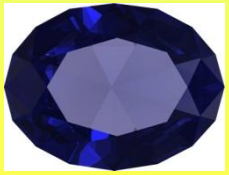

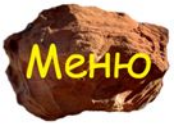

Галкина Инна Анатольевна, учитель начальных классов высшей квалификационной категории

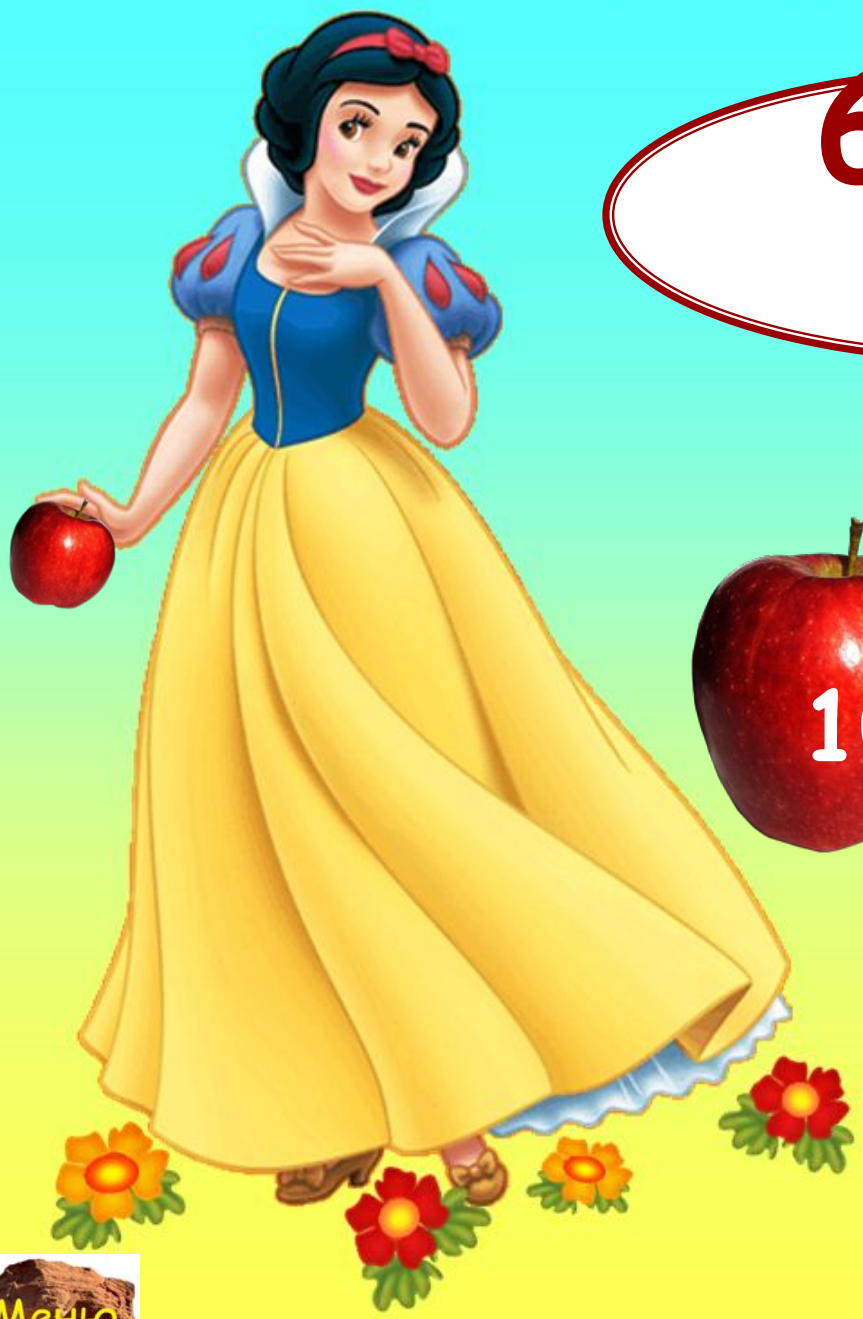

6 + 4
- 3

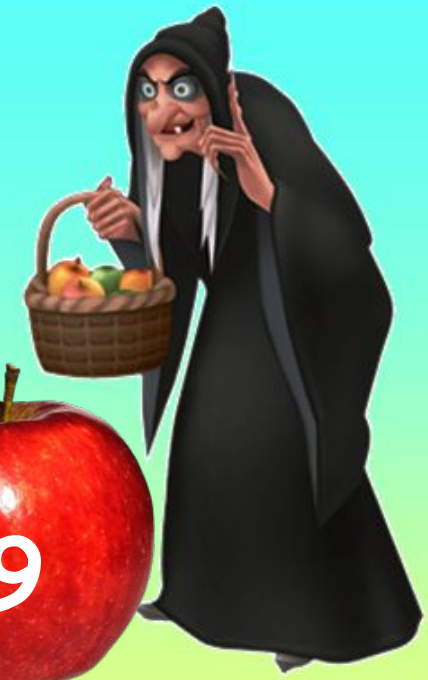

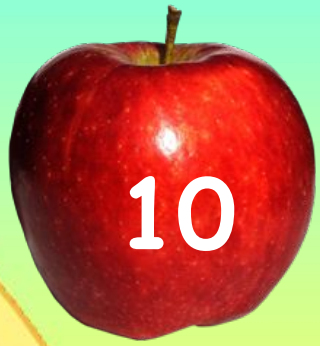

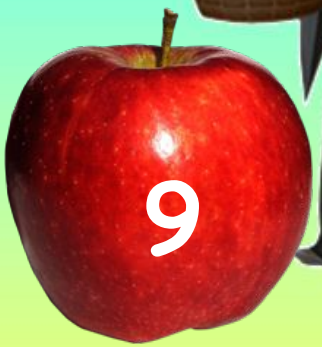

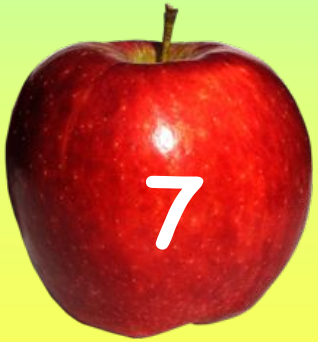

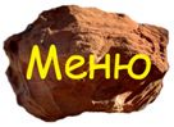

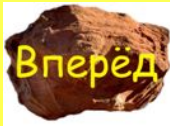

Галкина Инна Анатольевна, учитель начальных классов высшей квалификационной категории

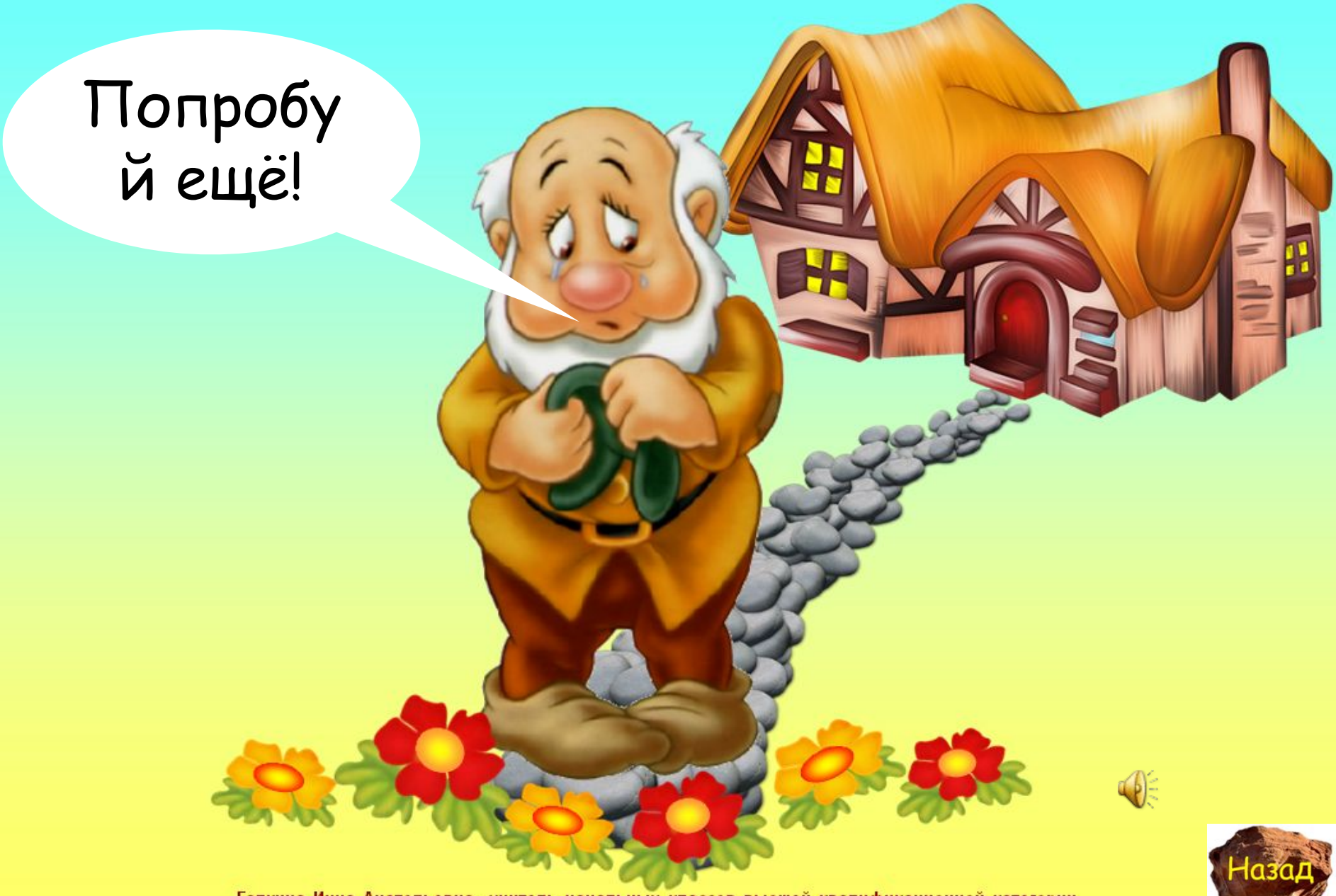

Назад

4 – 2

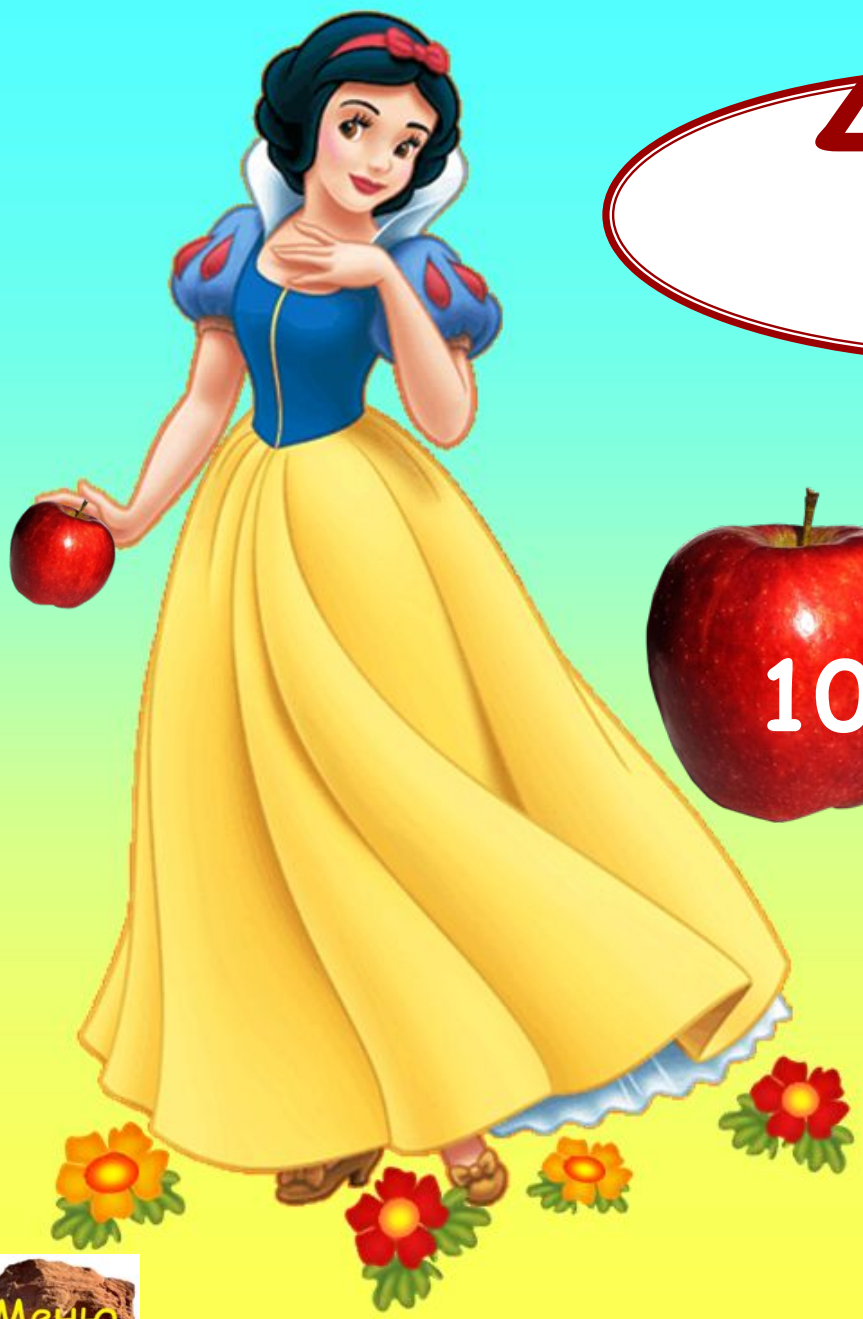

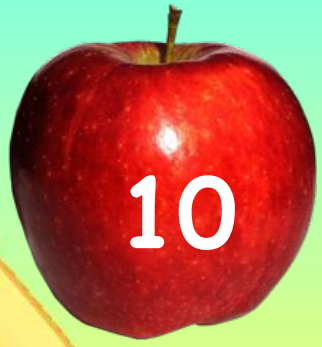

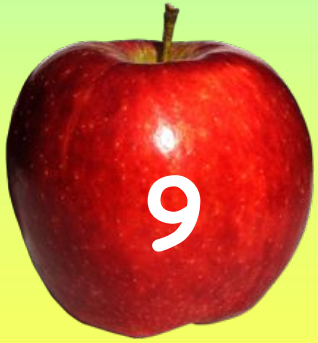

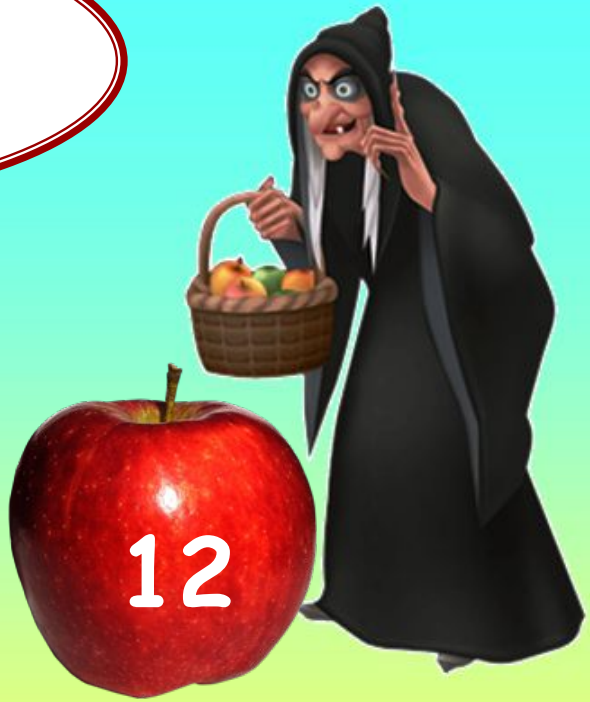

+ 8

Меню

Вперёд

Галкина Инна Анатольевна, учитель начальных классов высшей квалификационной категории

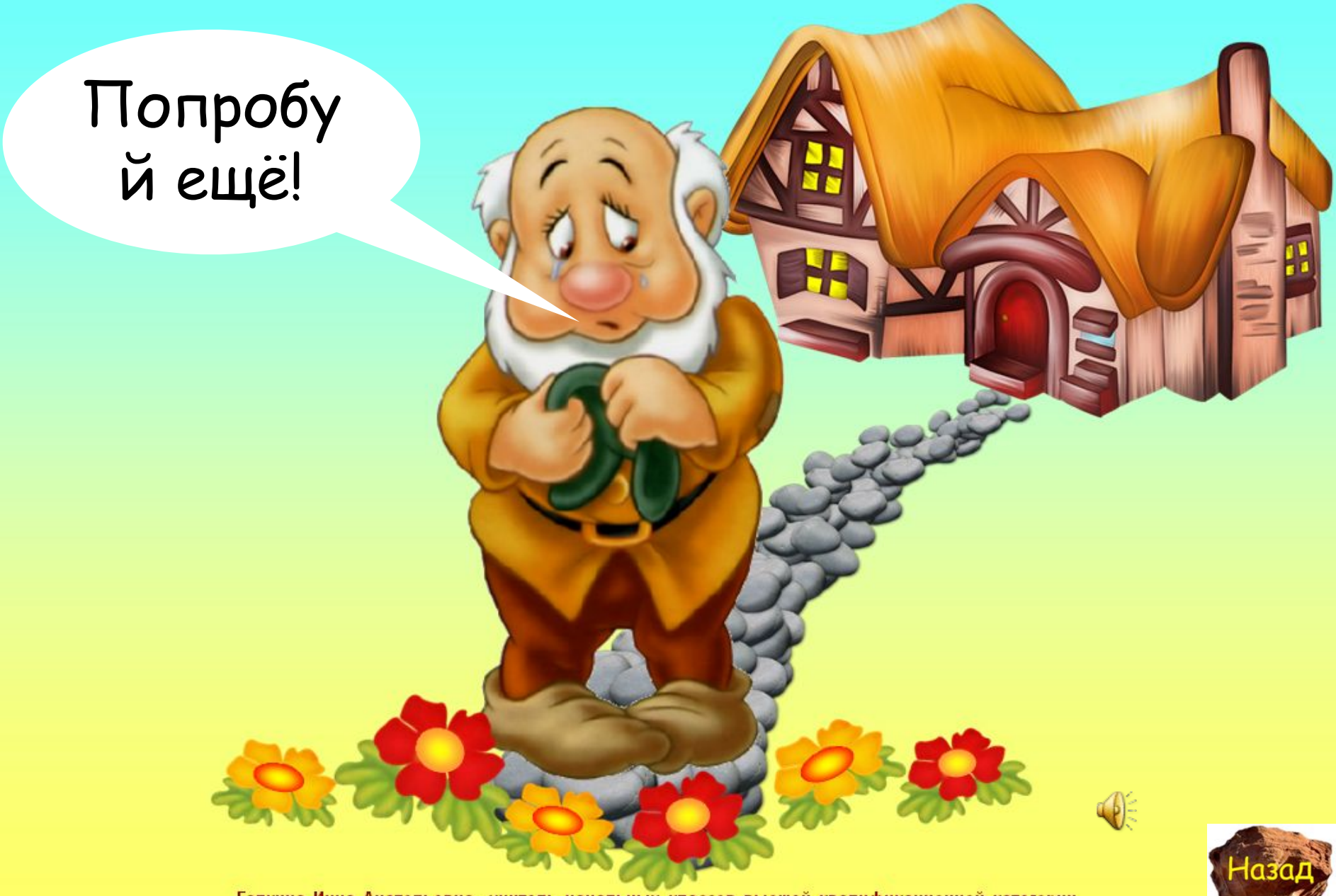

Назад

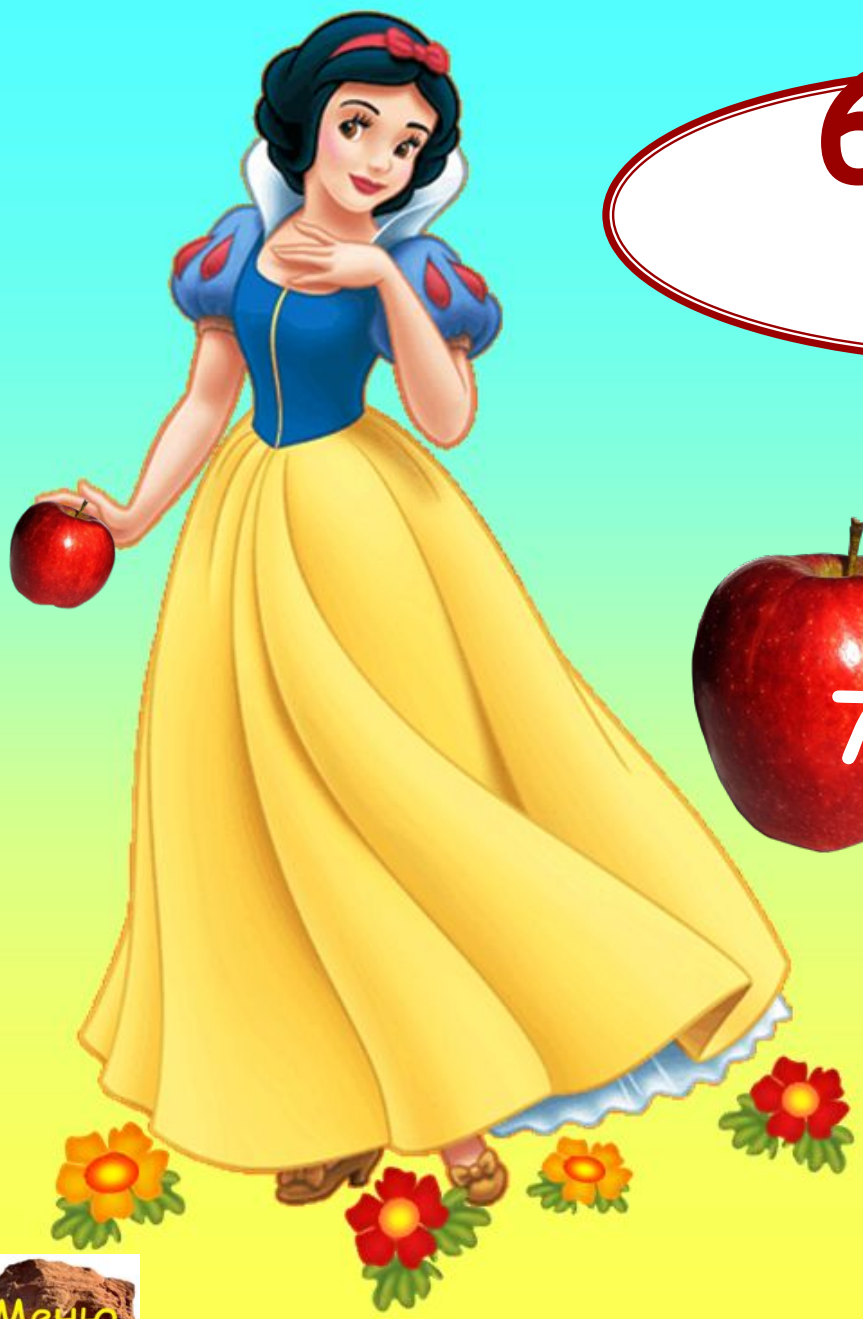

6 + 1 + 2

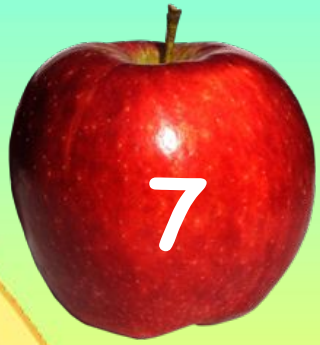

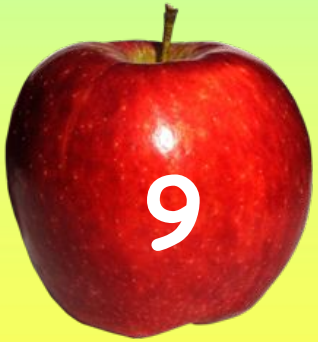

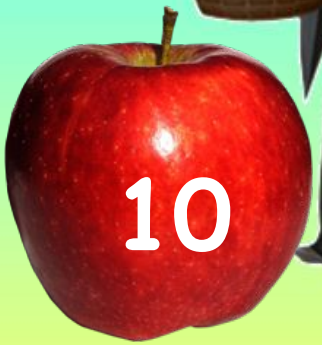

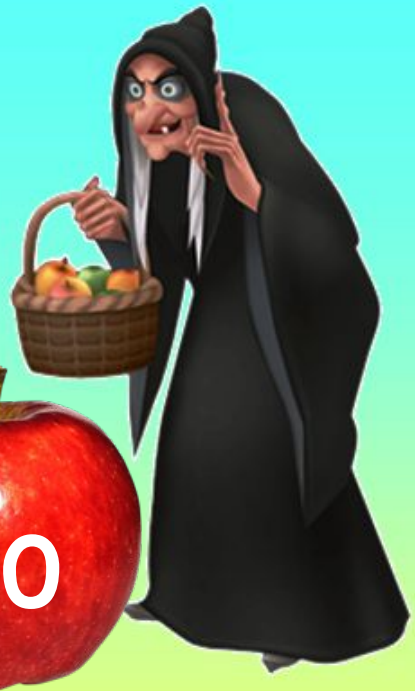

Меню

Вперёд

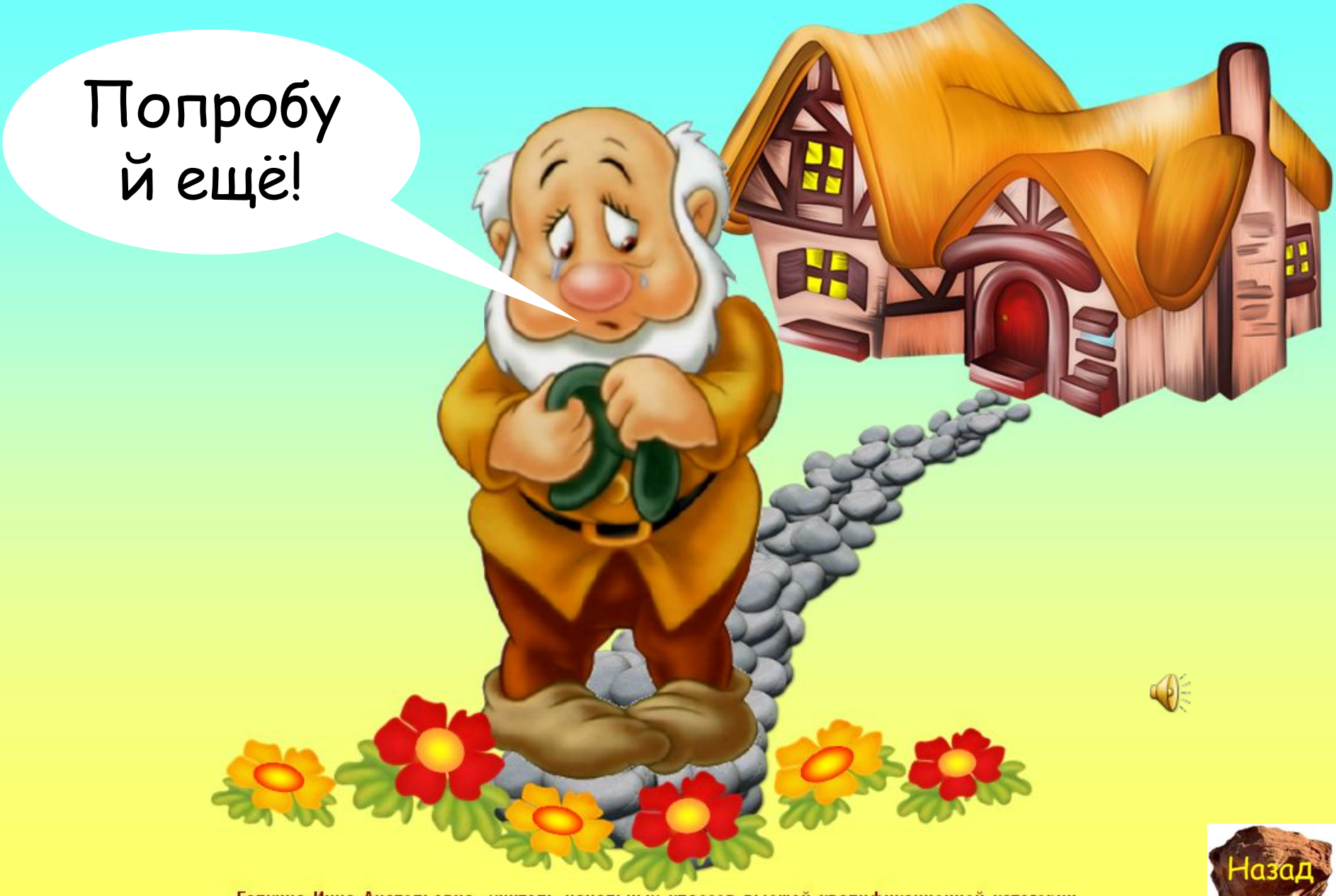

Назад

7 – 7

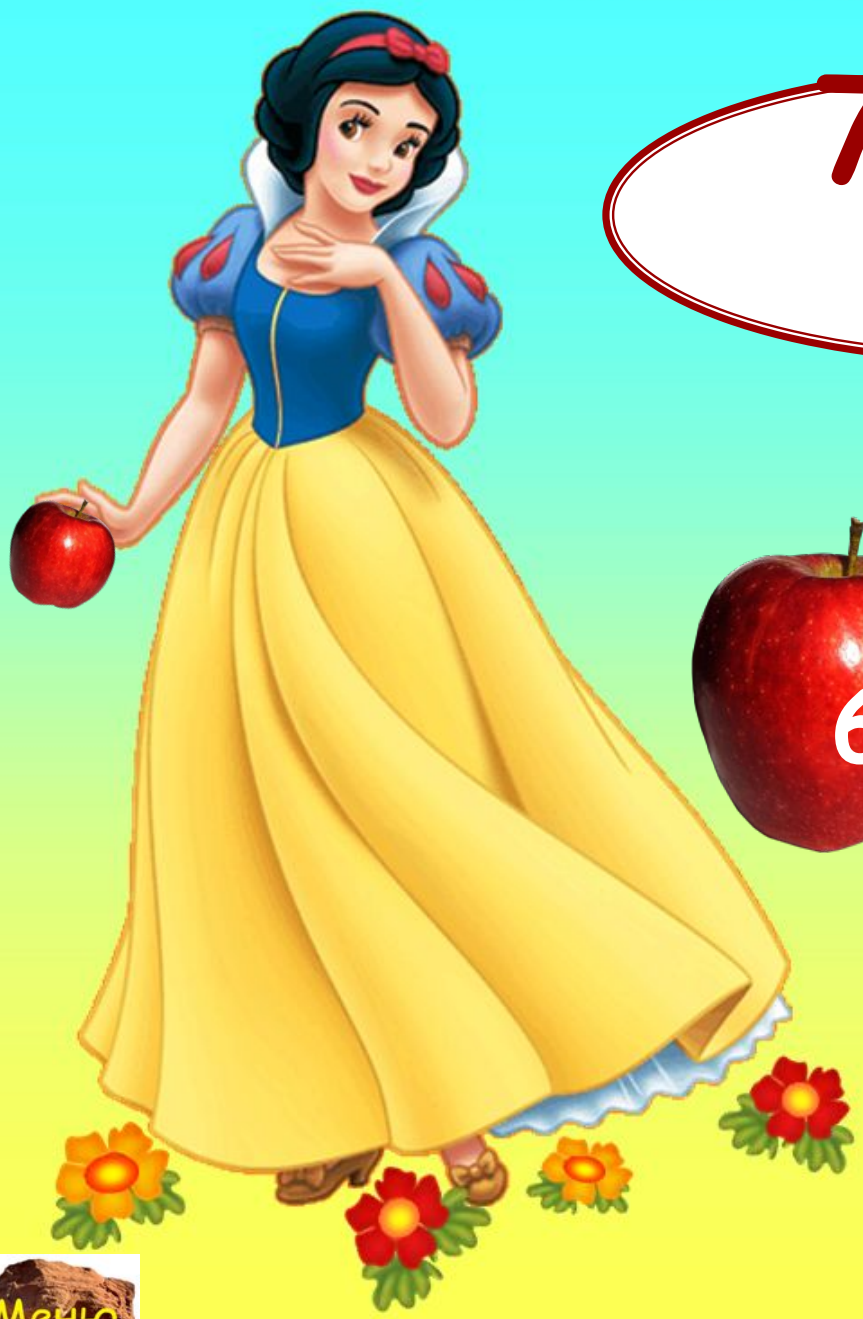

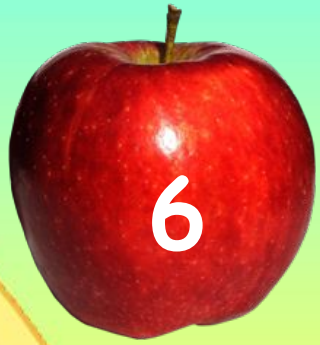

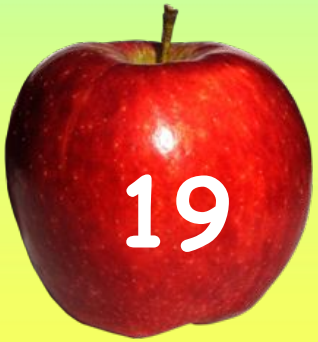

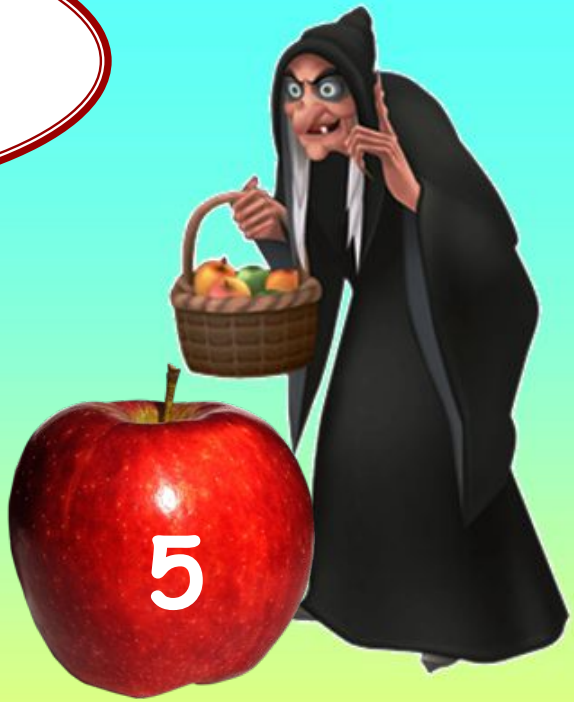

+ 5

Меню

Вперёд

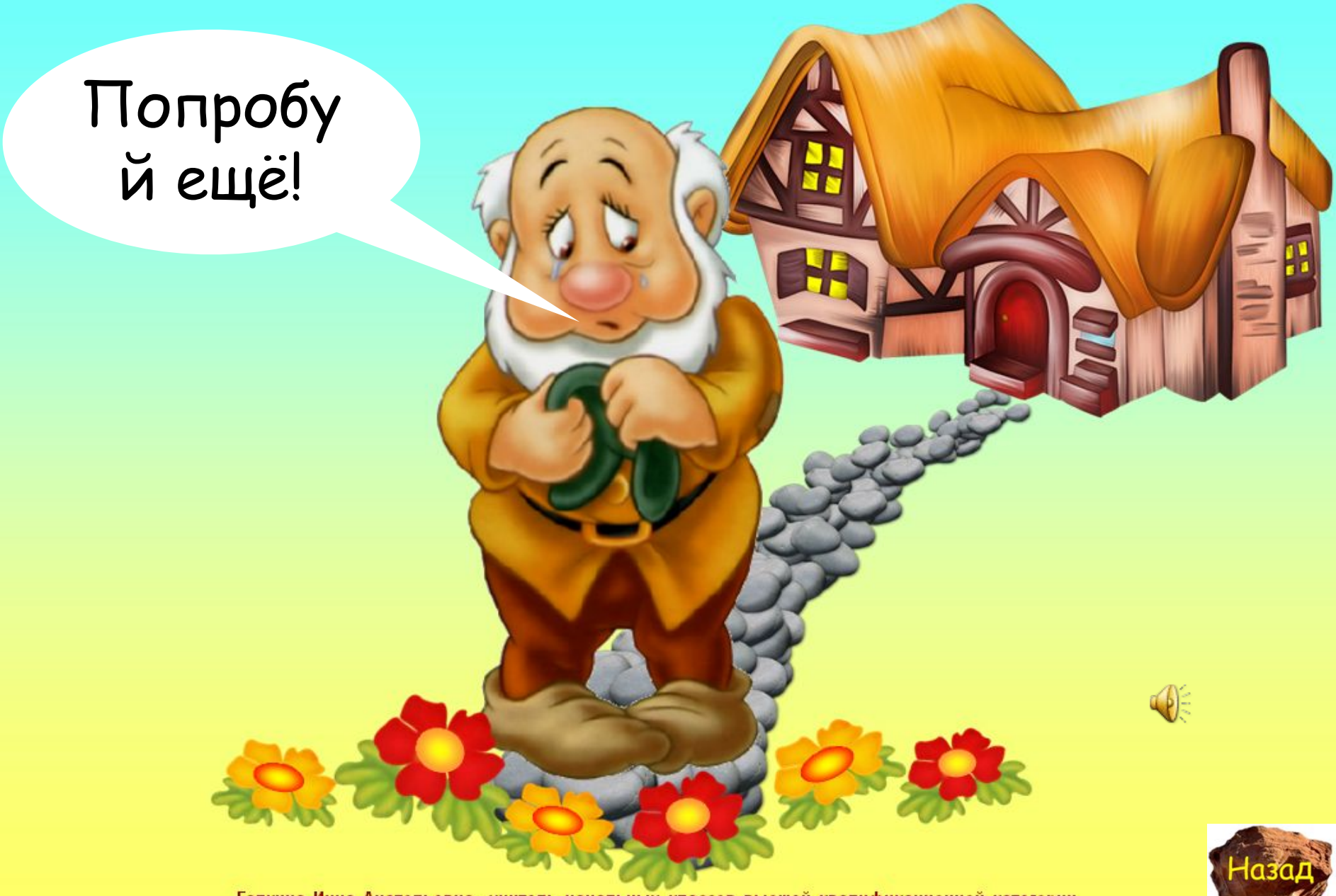

Назад

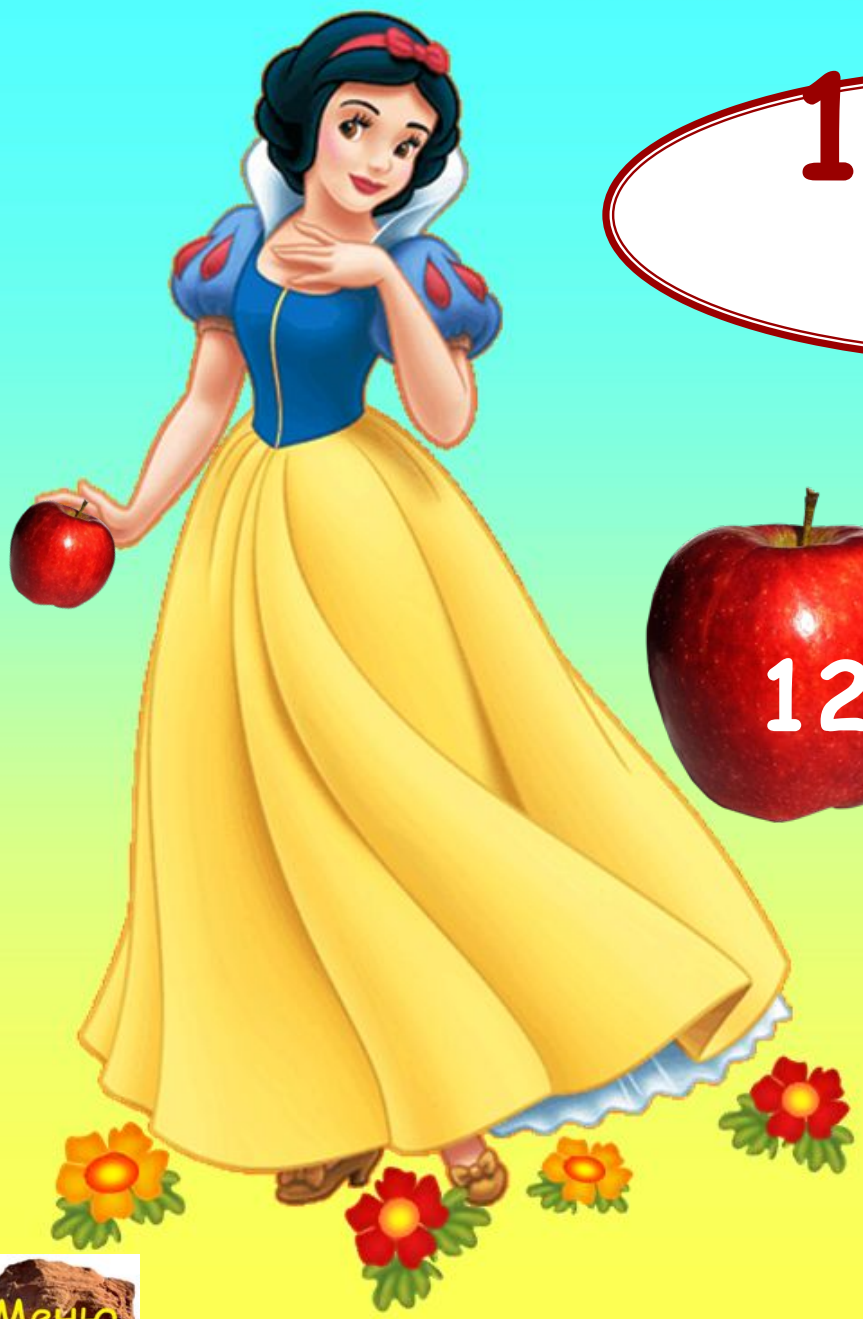

13 - 3

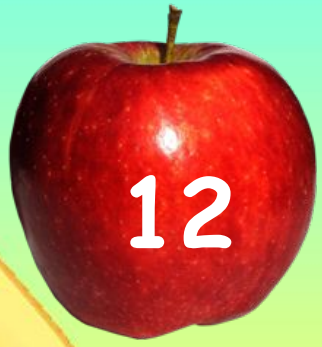

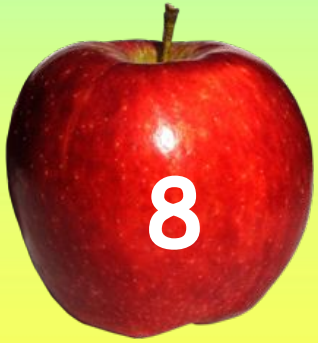

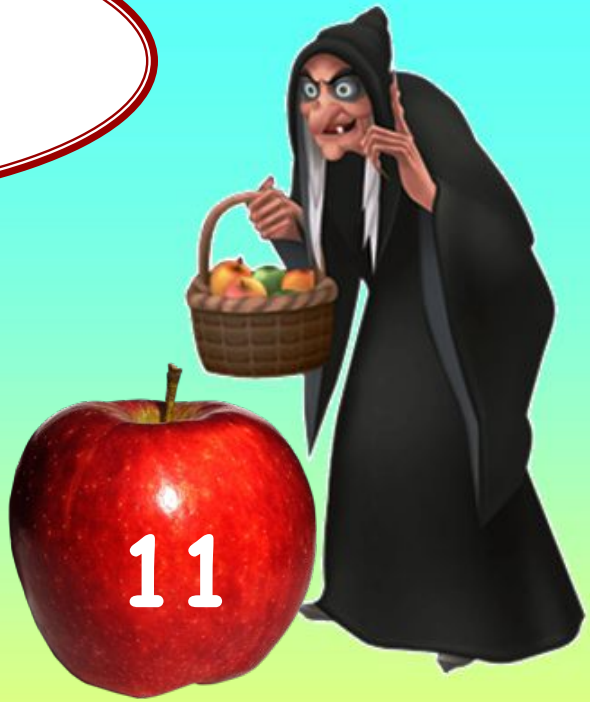

+ 2

Меню

Галкина Инна Анатольевна, учитель начальных классов высшей квалификационной категории

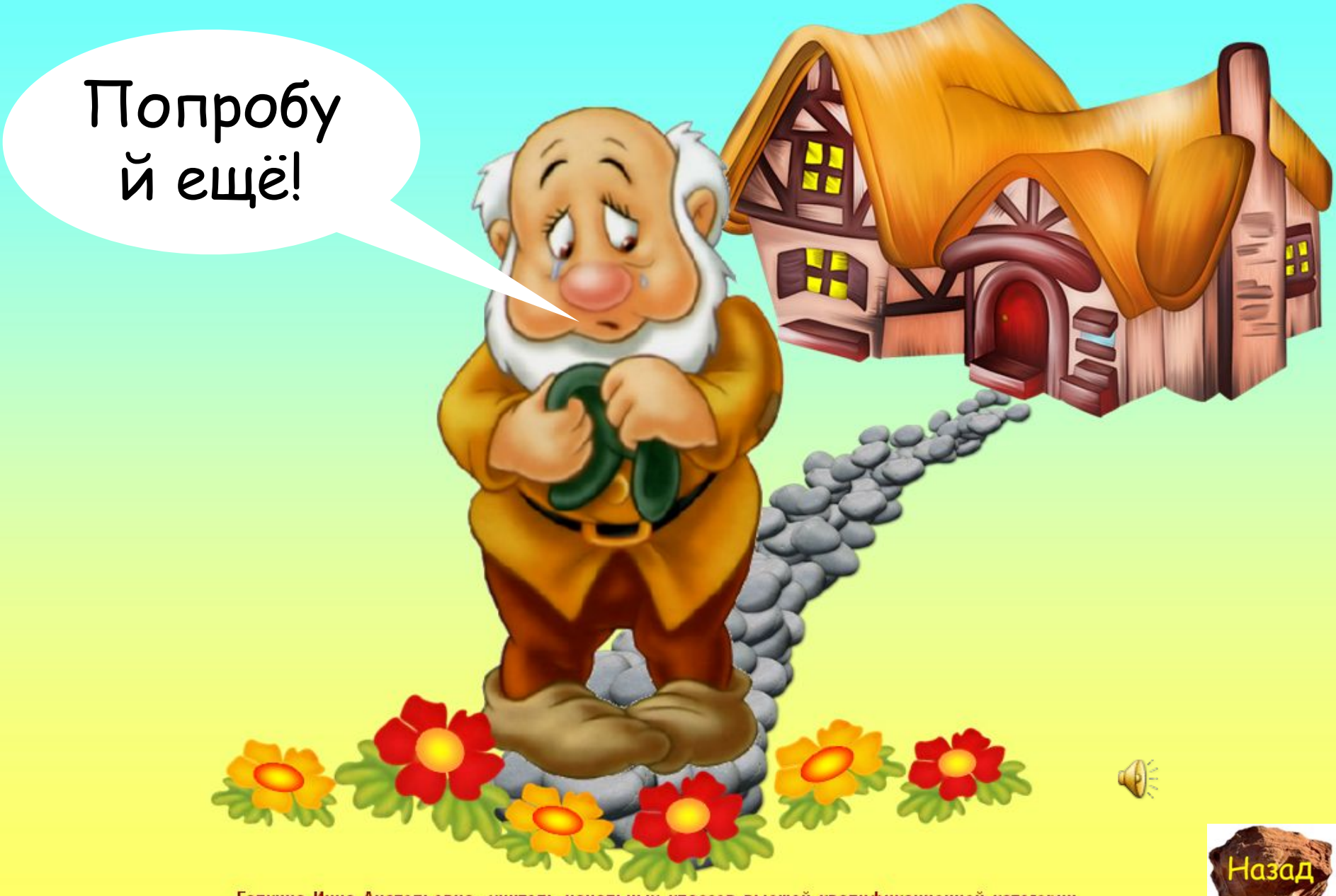

Назад

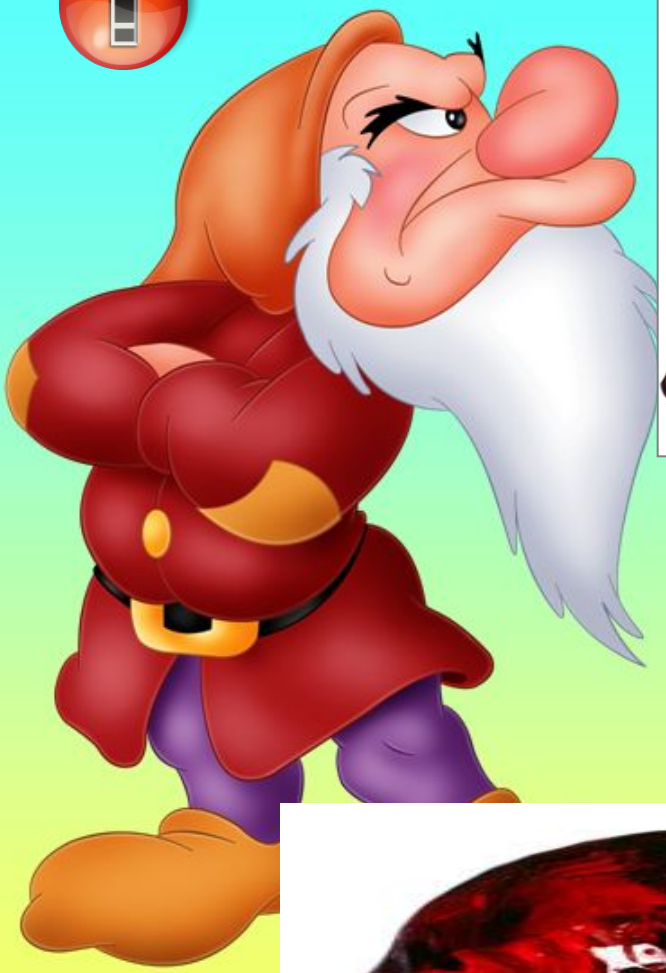

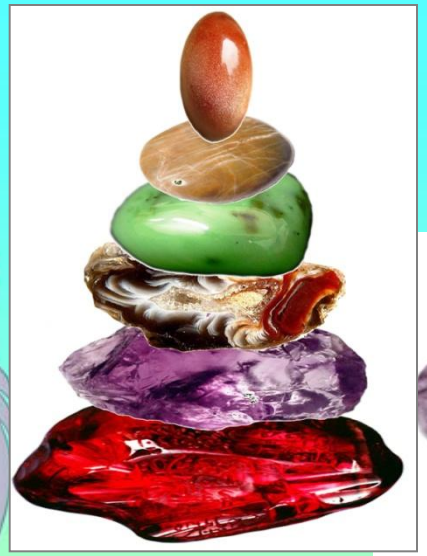

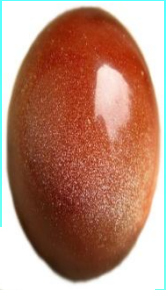

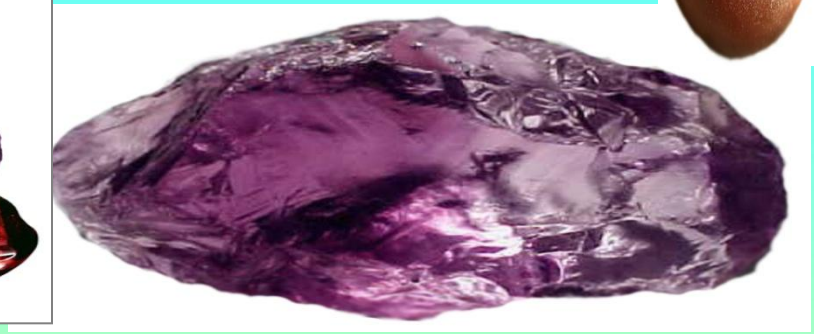

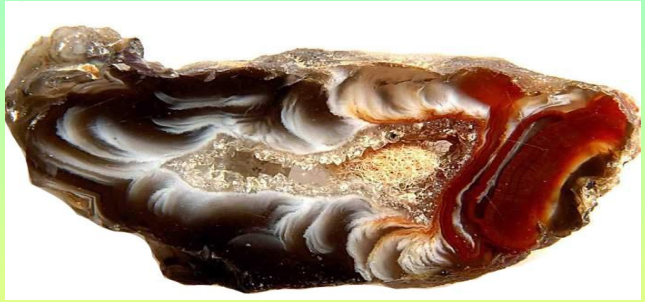

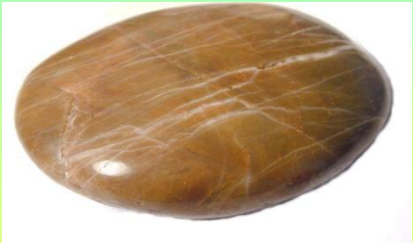

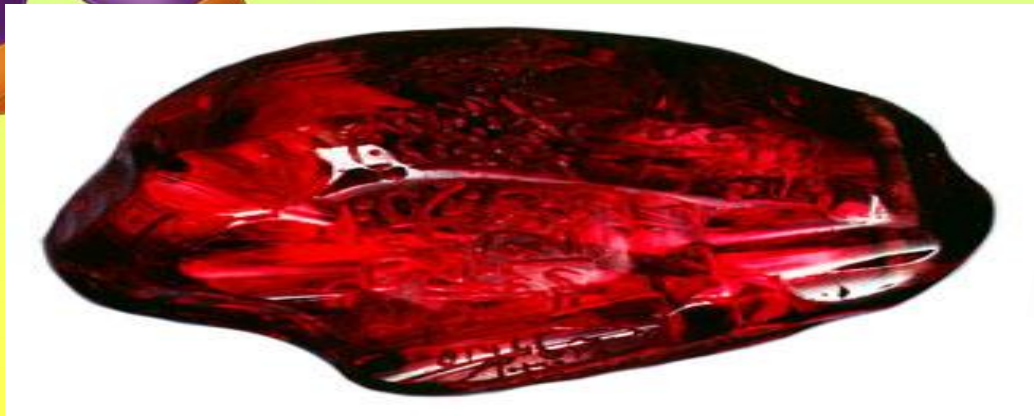

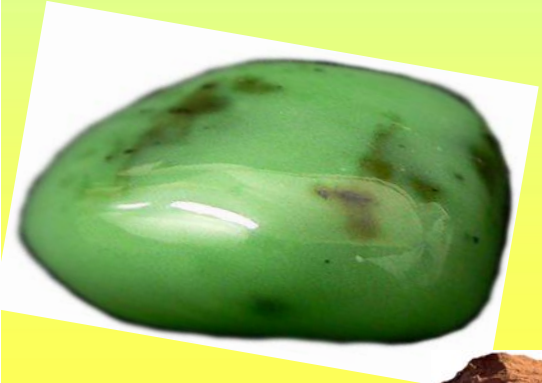

Меню

Вперёд

Галкина Инна Анатольевна, учитель начальных классов высшей квалификационной категории

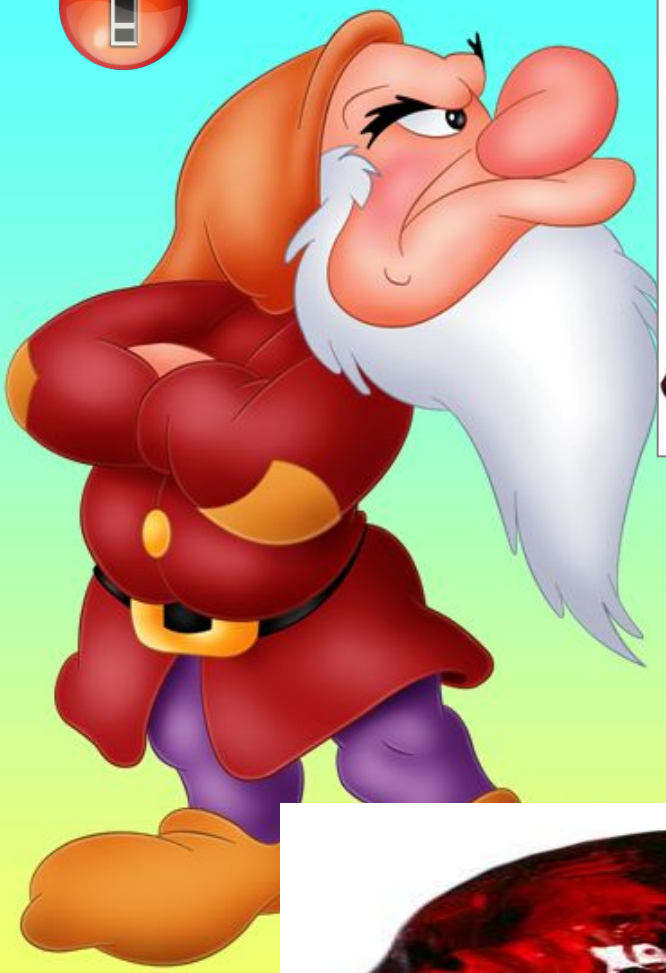

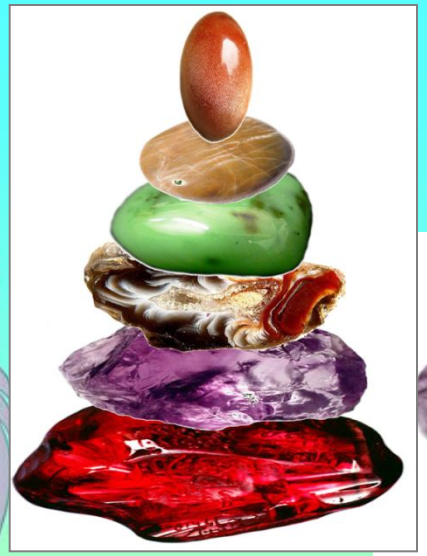

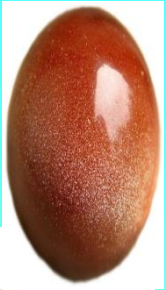

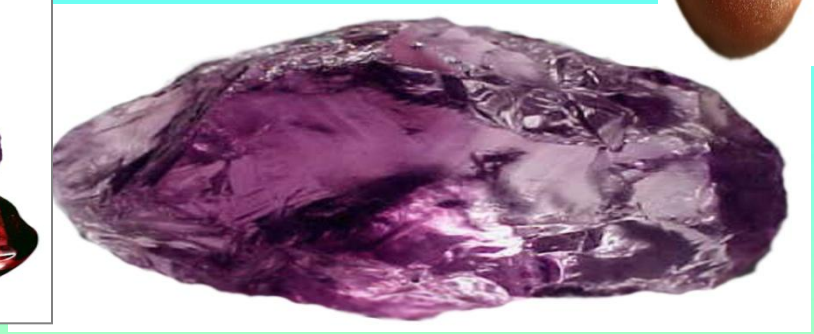

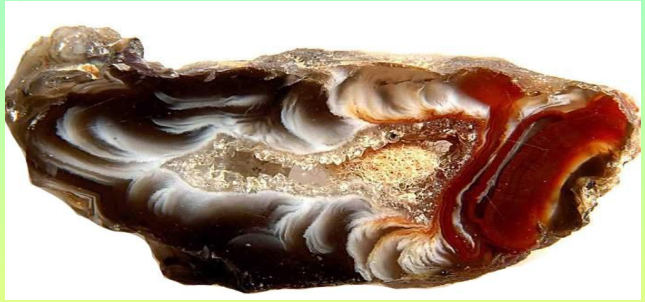

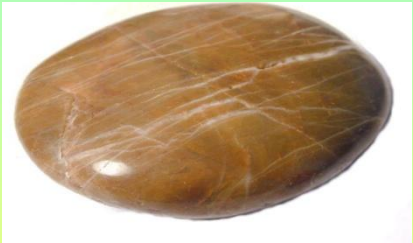

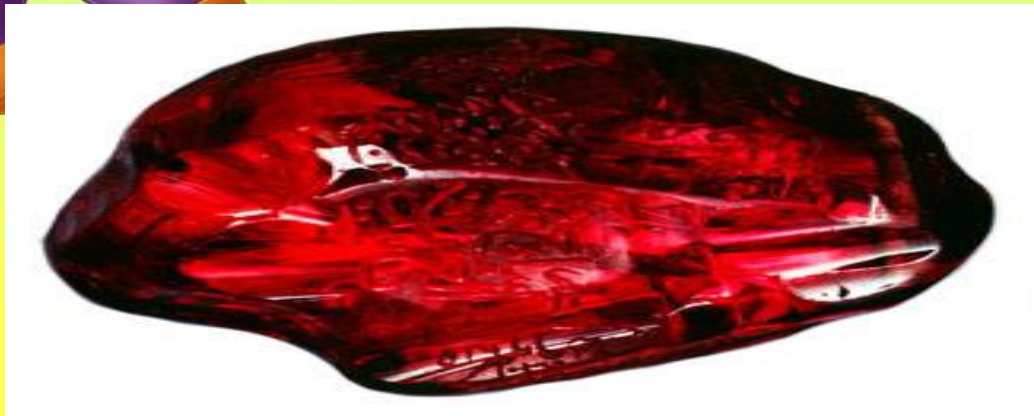

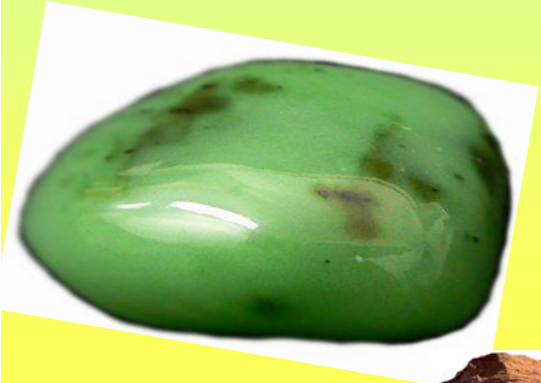

Меню

Вперёд

Галкина Инна Анатольевна, учитель начальных классов высшей квалификационной категории

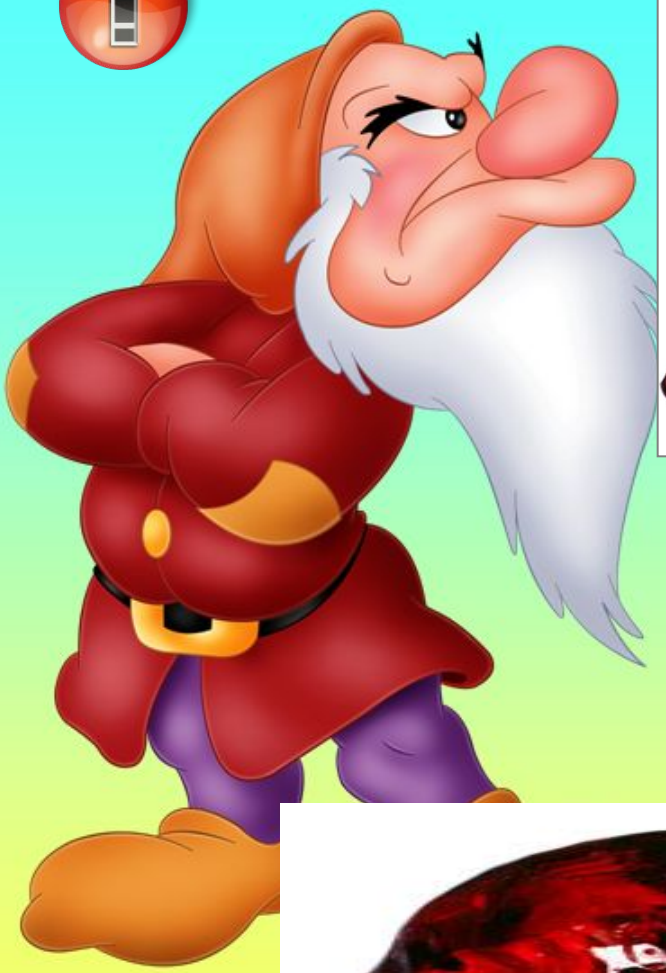

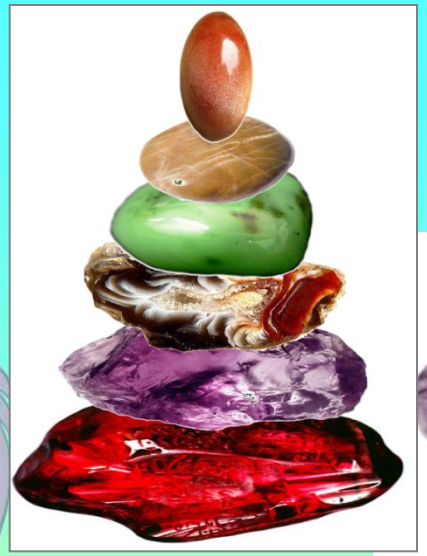

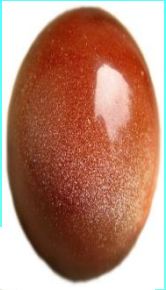

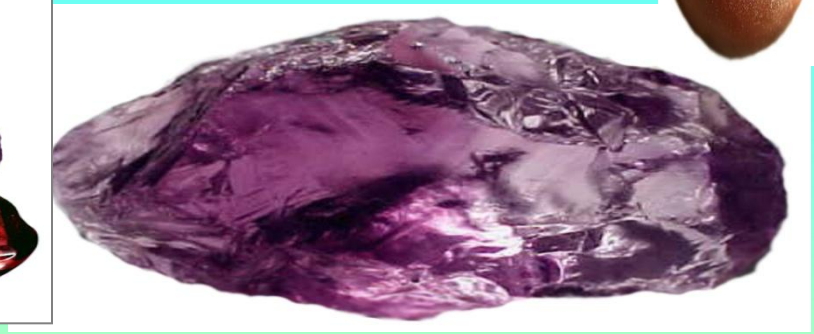

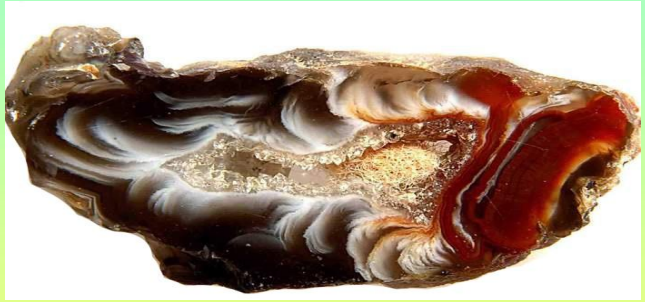

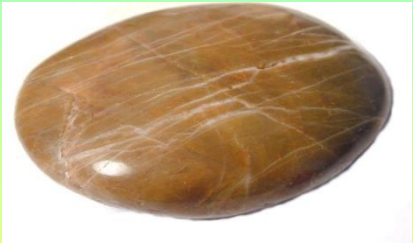

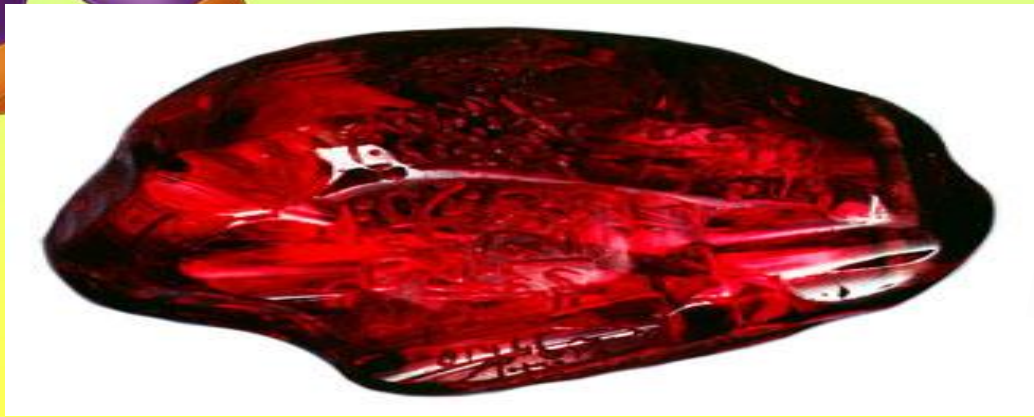

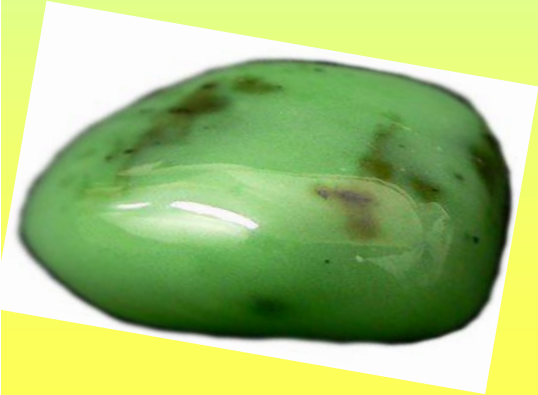

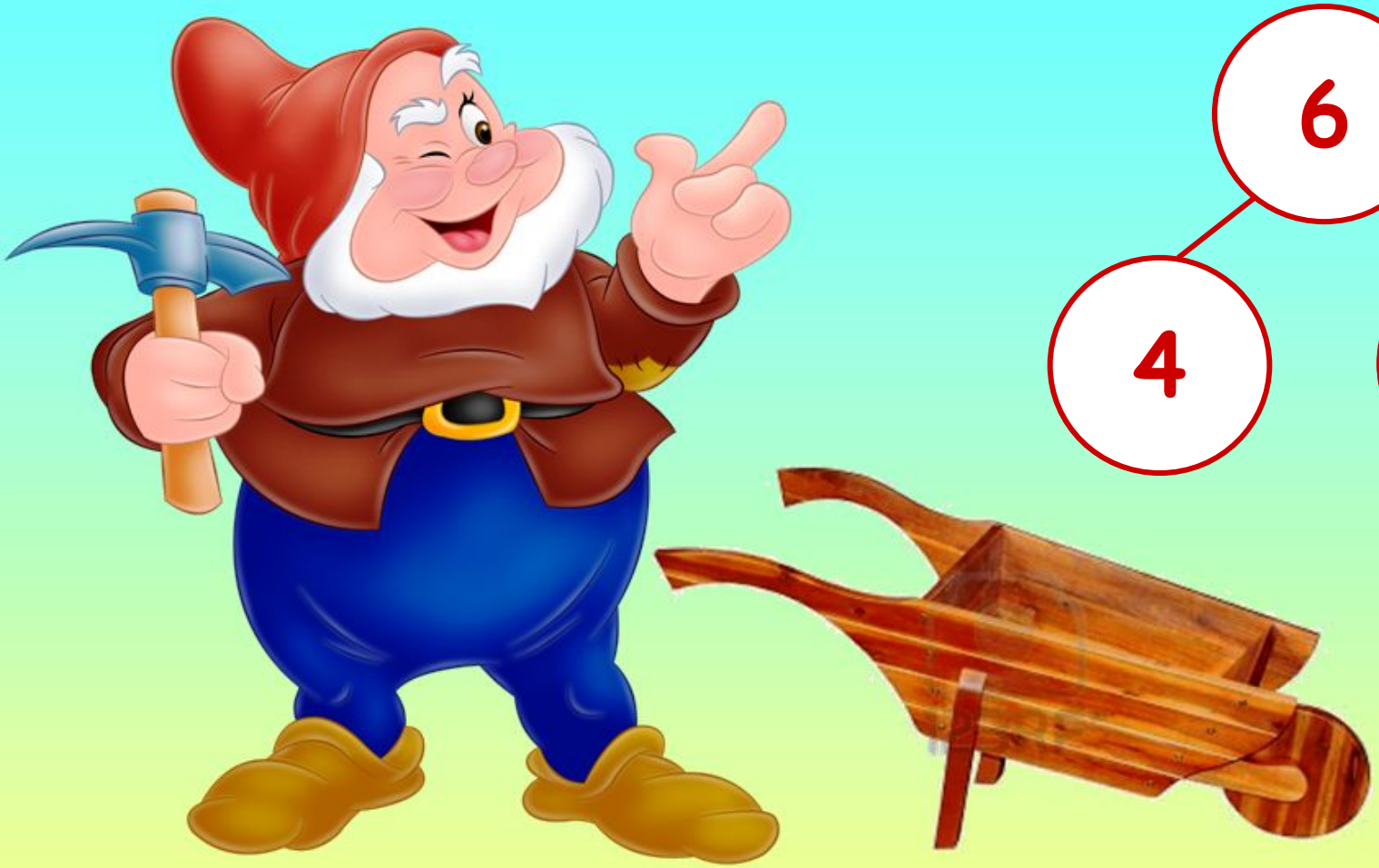

Меню

Галкина Инна Анатольевна, учитель начальных классов высшей квалификационной категории

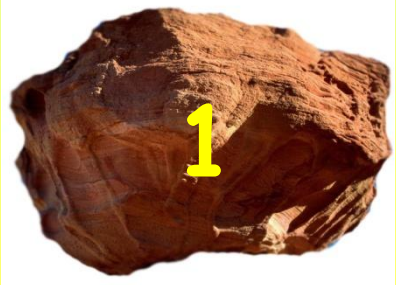

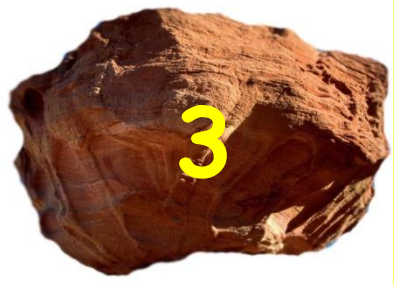

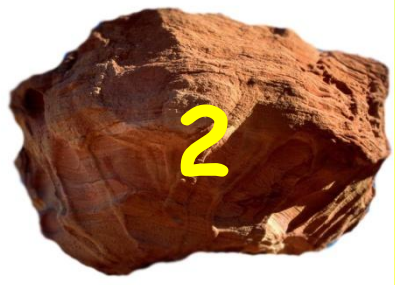

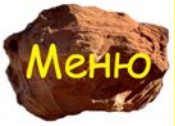

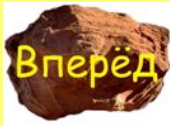

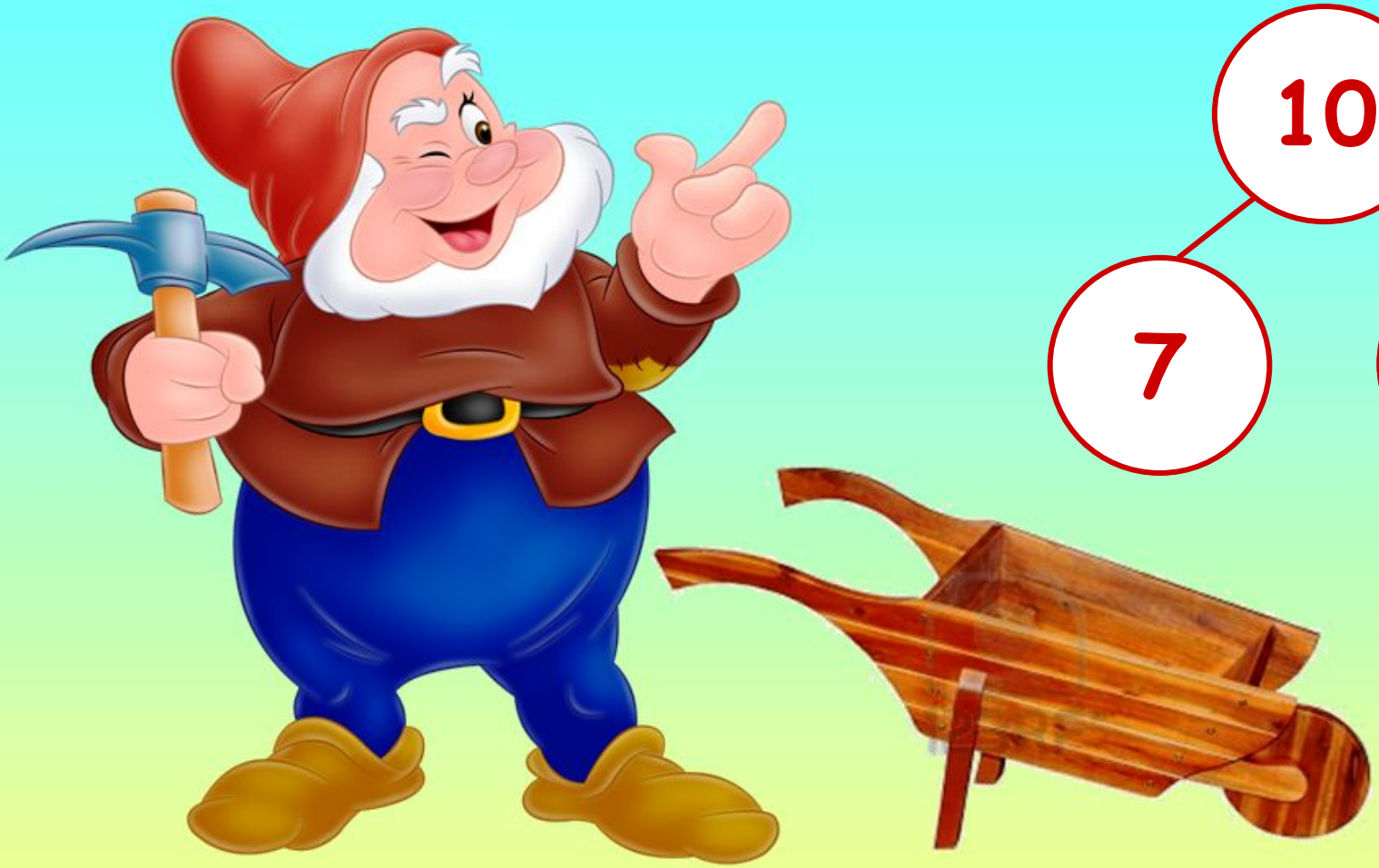

6

4 2

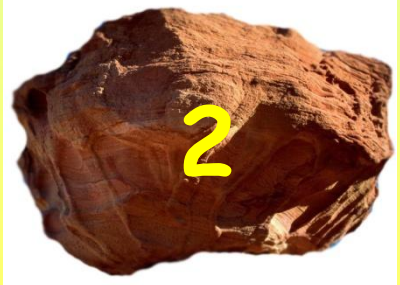

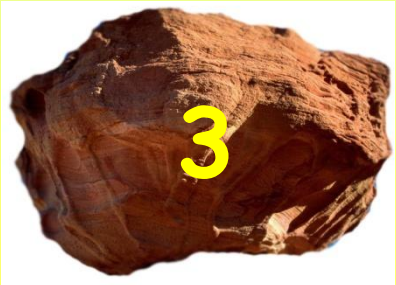

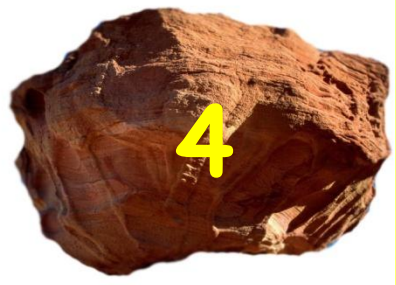

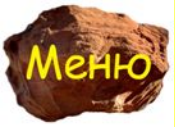

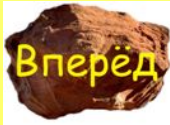

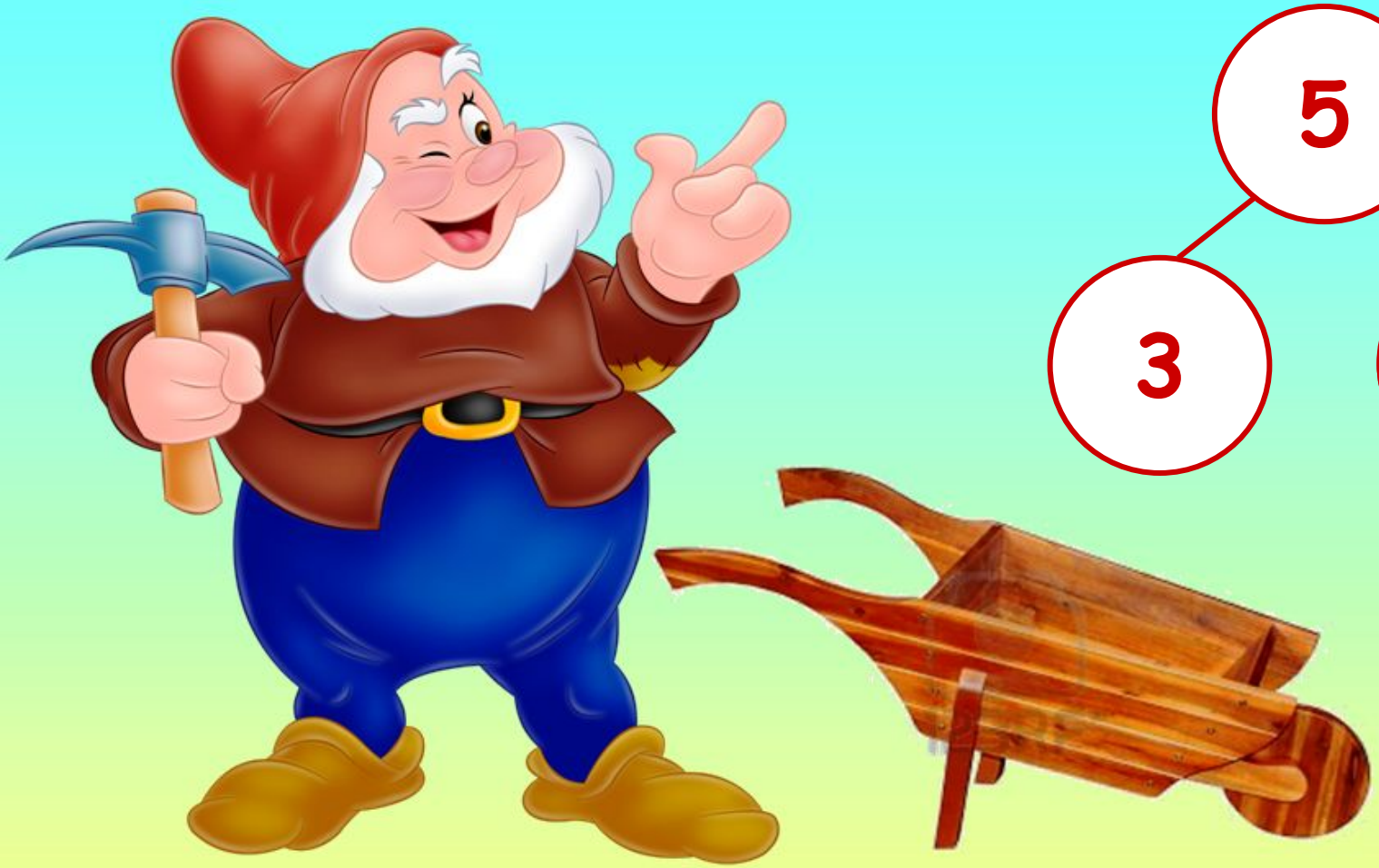

10

7 3

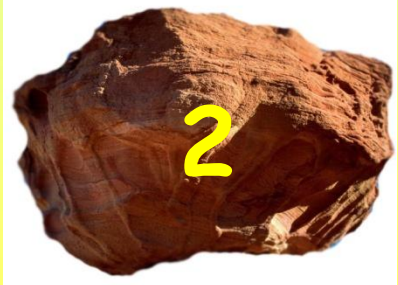

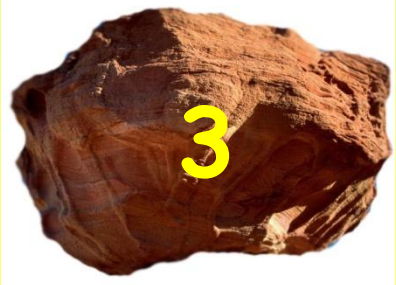

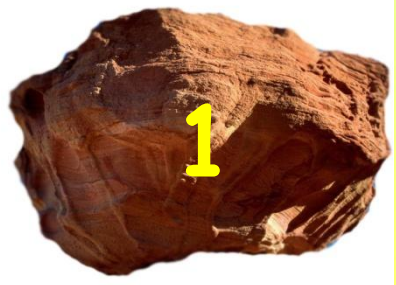

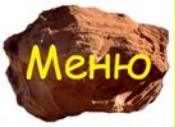

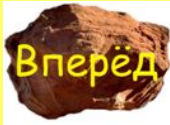

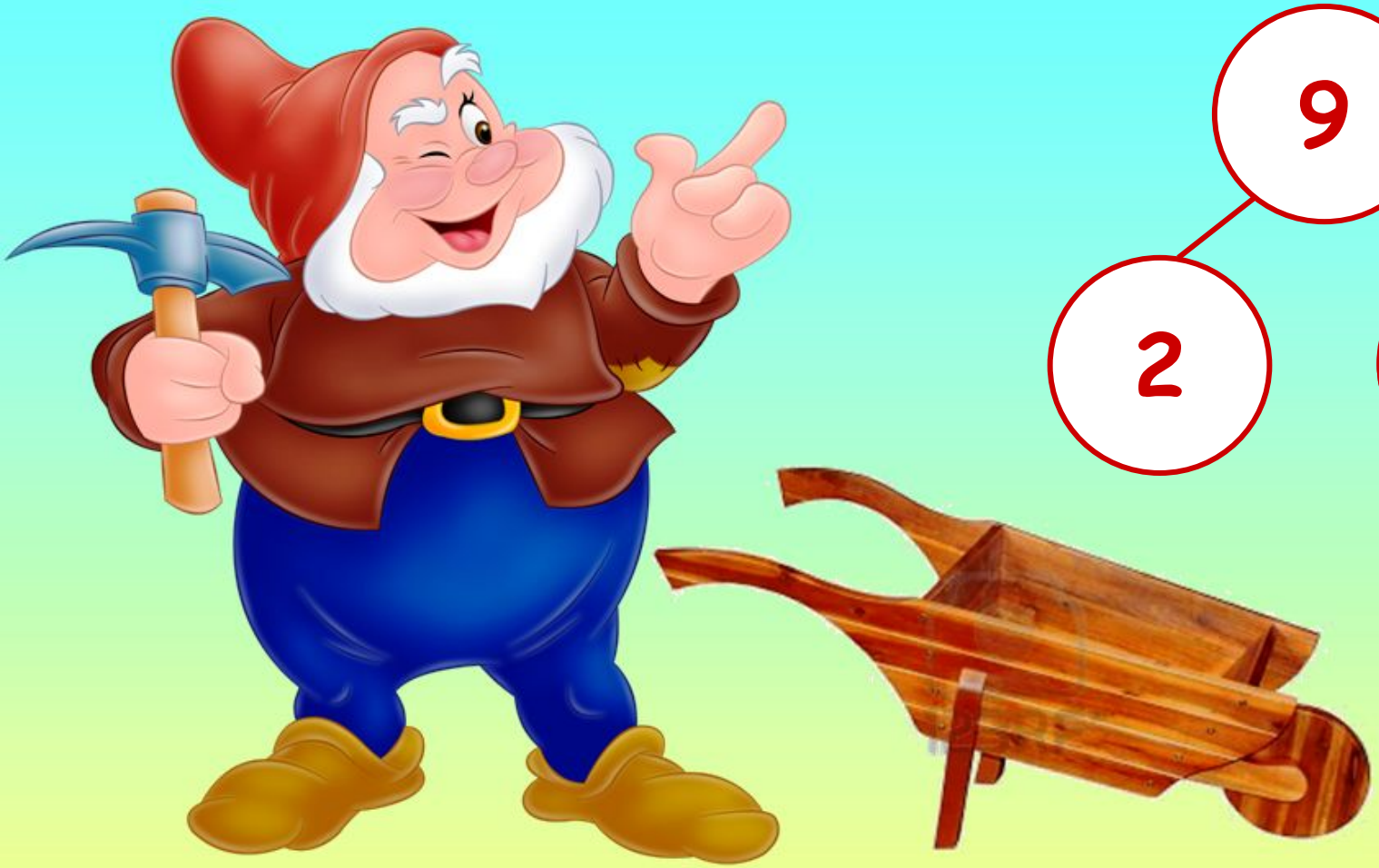

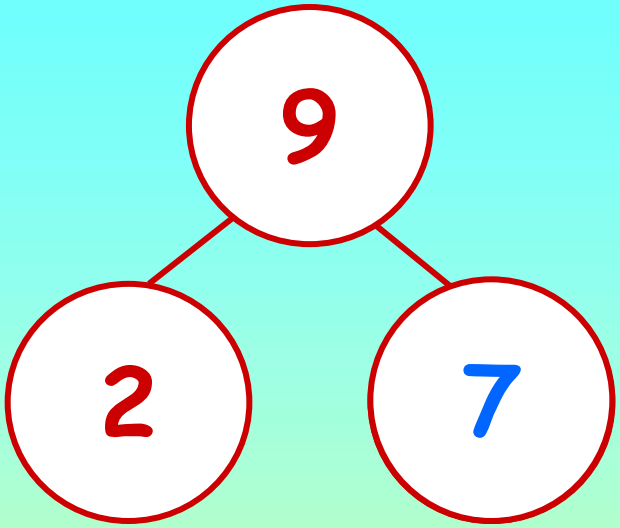

5

3 2

9
2
7

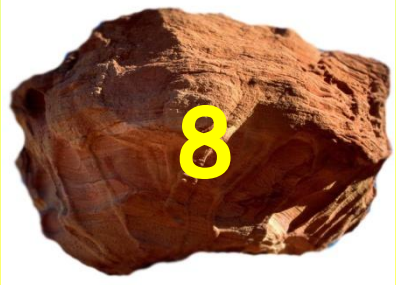
8

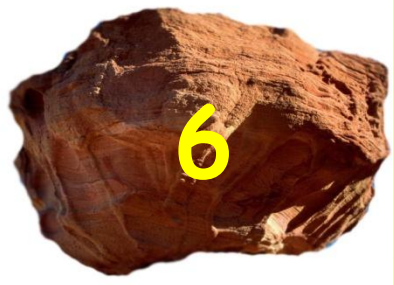
6

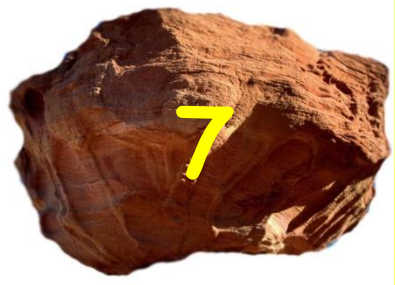
7

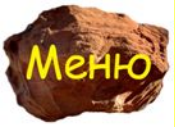
Меню

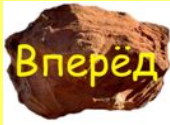
Вперёд

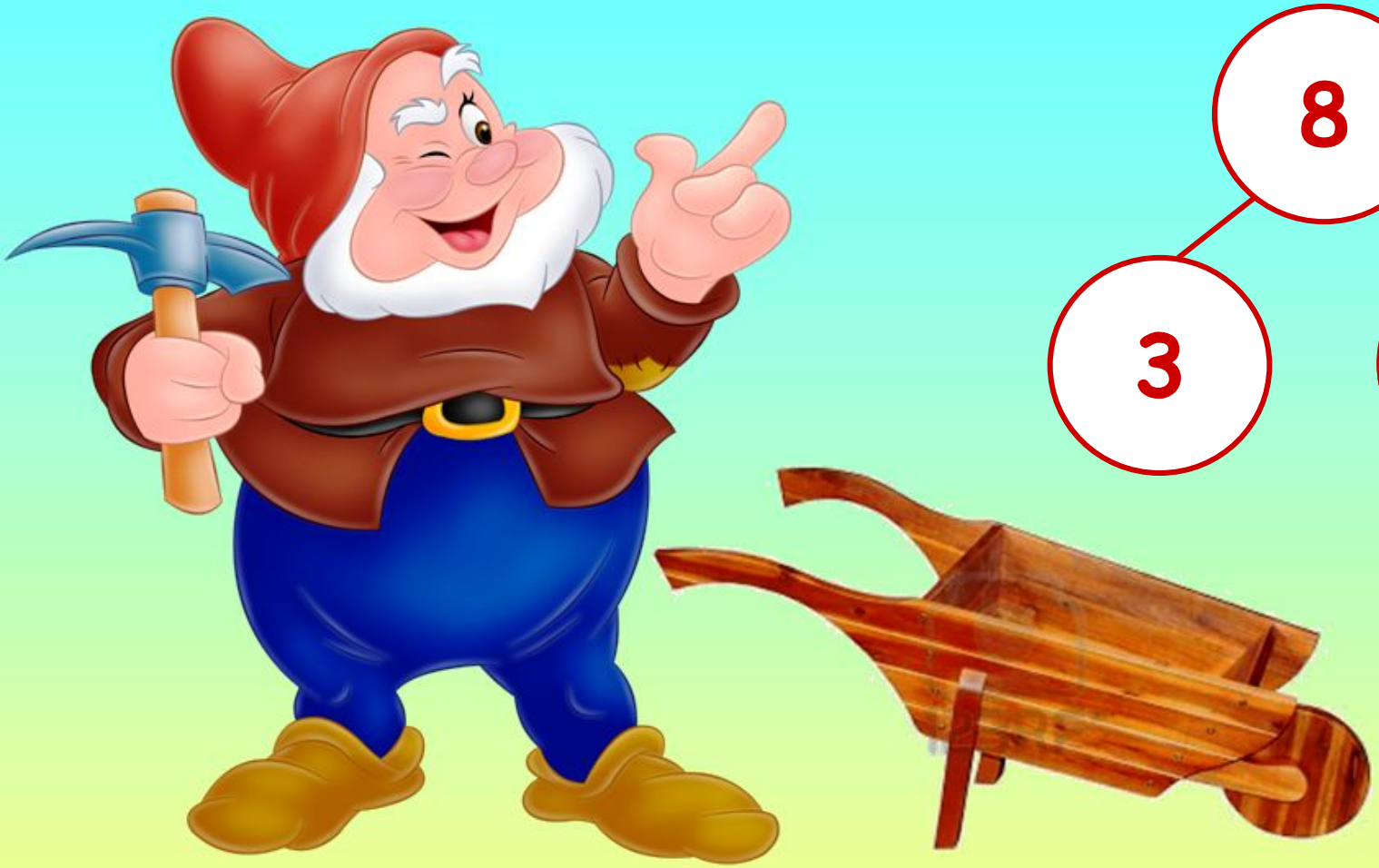

8

3 5

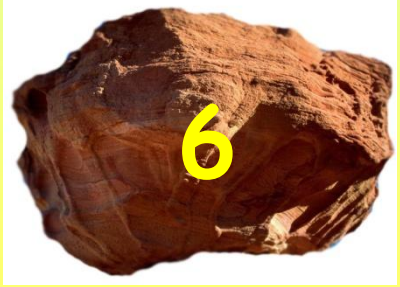

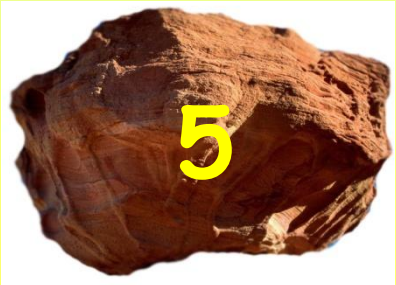

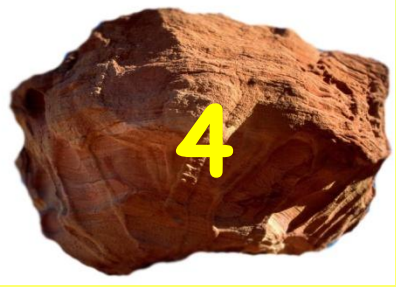

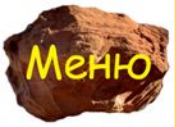

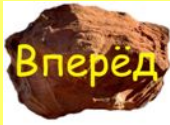

Галкина Инна Анатольевна, учитель начальных классов высшей квалификационной категории

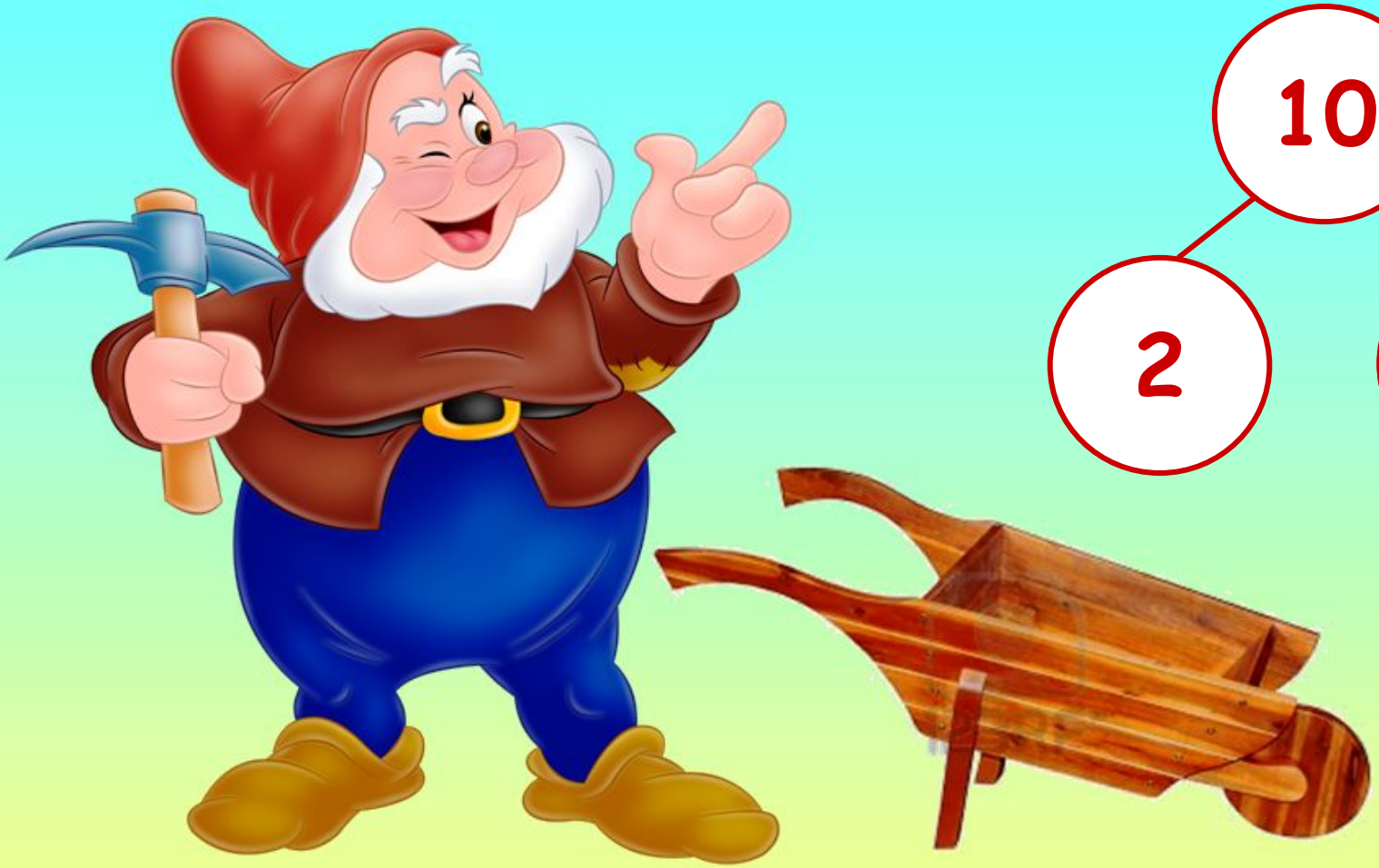

10

2 8

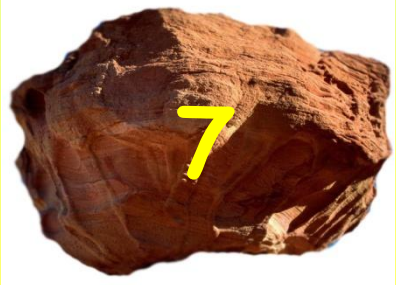

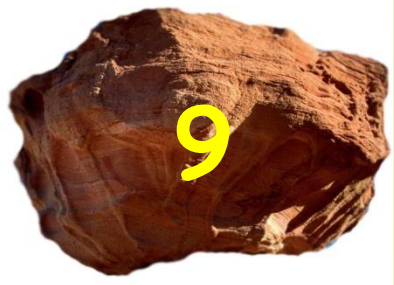

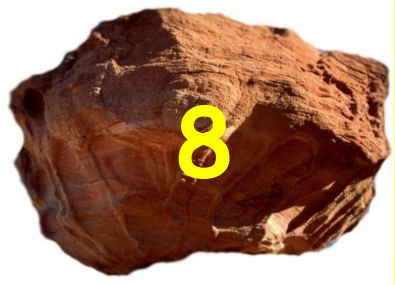

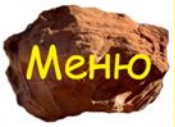

Галкина Инна Анатольевна, учитель начальных классов высшей квалификационной категории

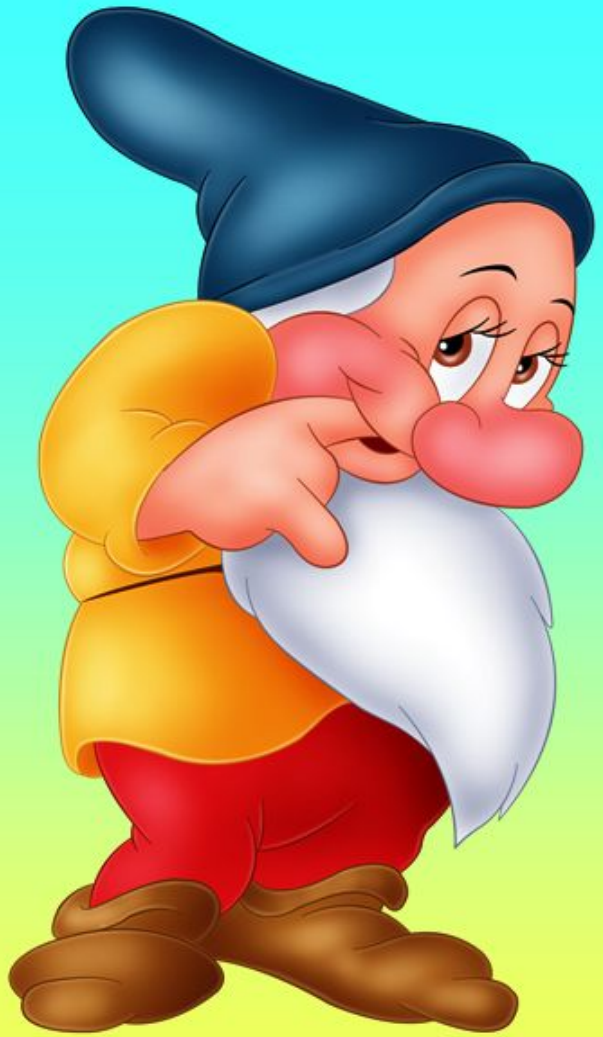

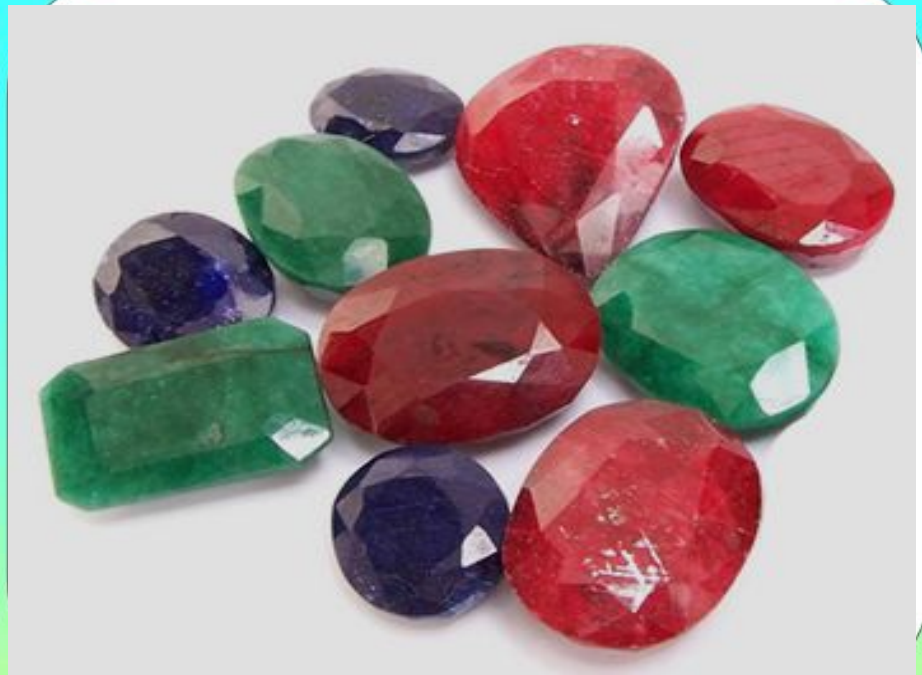

1 2 3 4 5 6 7 8 9 10

Меню

Вперёд

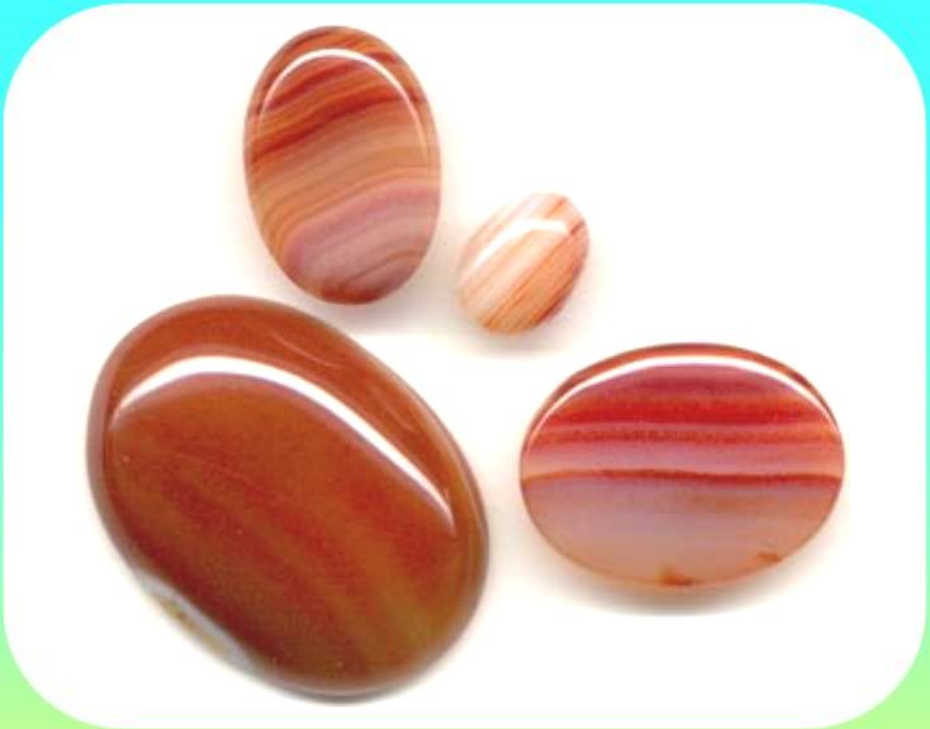

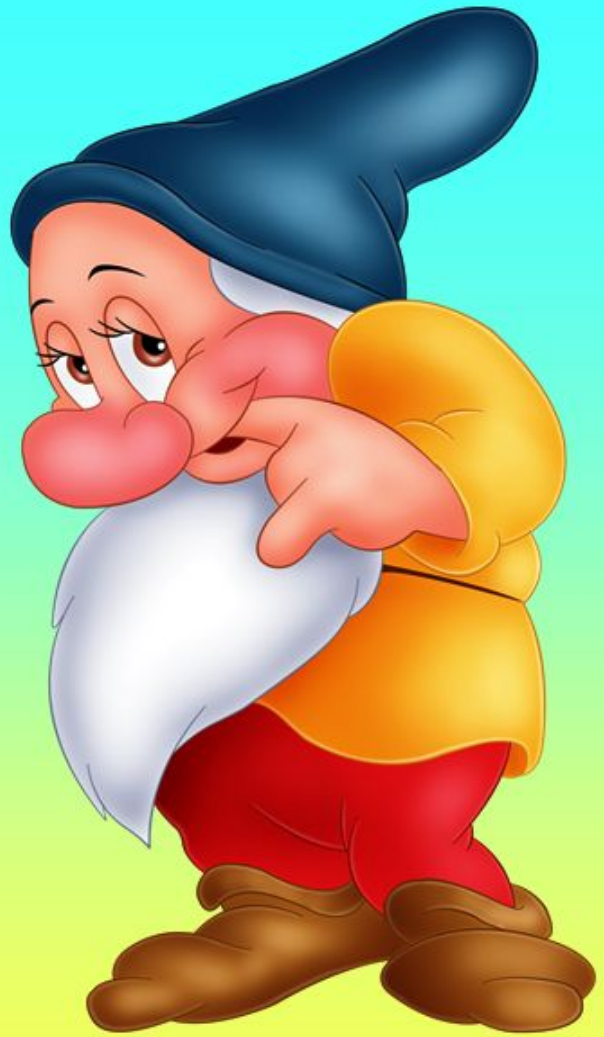

1 2 3 4 5 6 7 8 9 10

Галкина Инна Анатольевна, учитель начальных классов высшей квалификационной категории

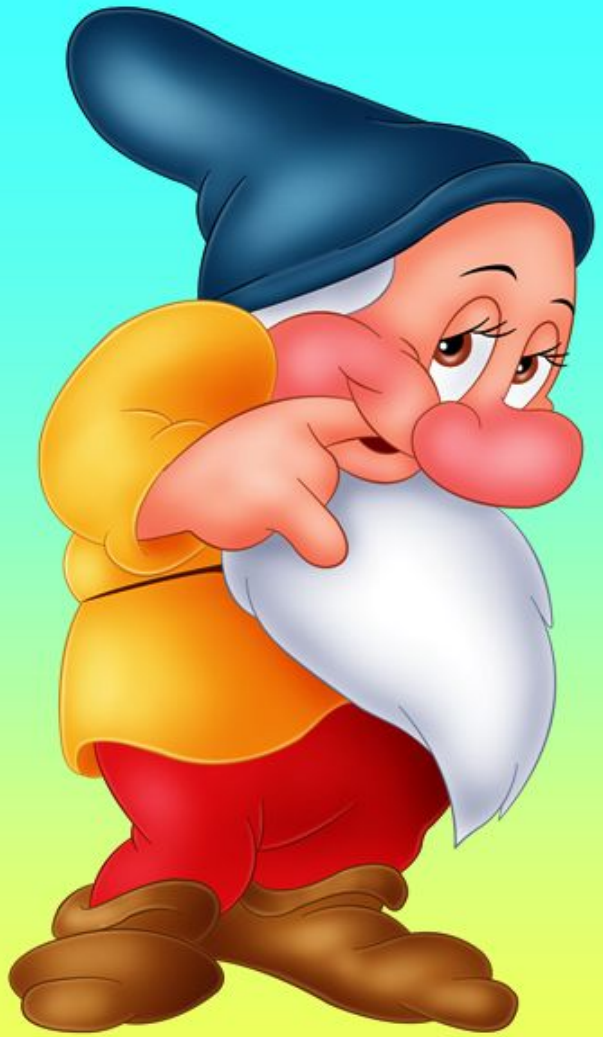

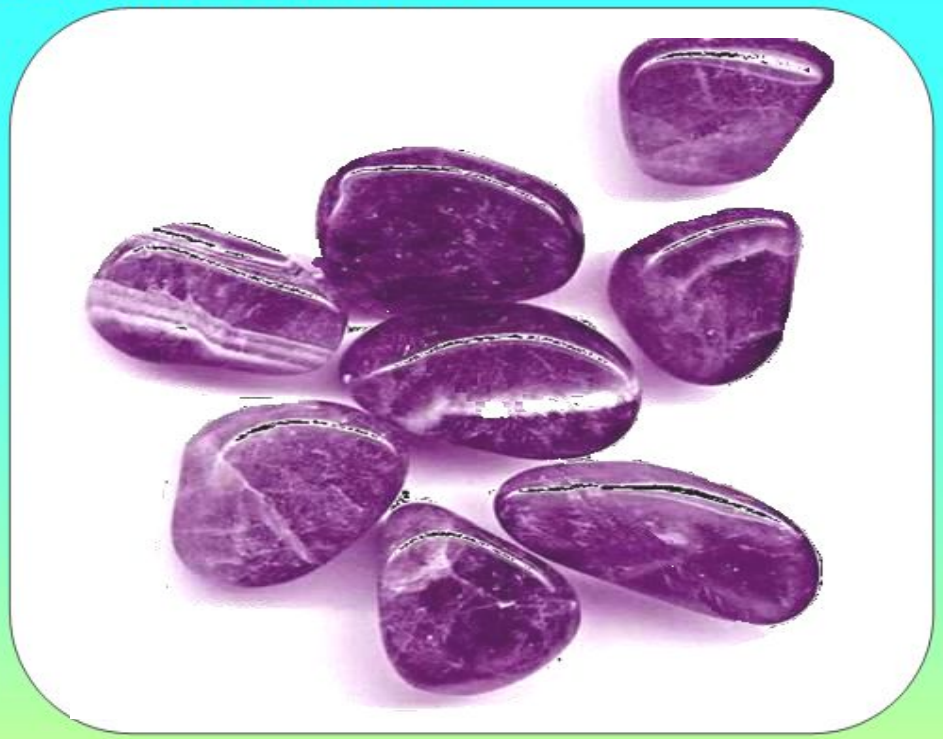

1 2 3 4 5 6 7 8 9 10

Меню

Вперёд

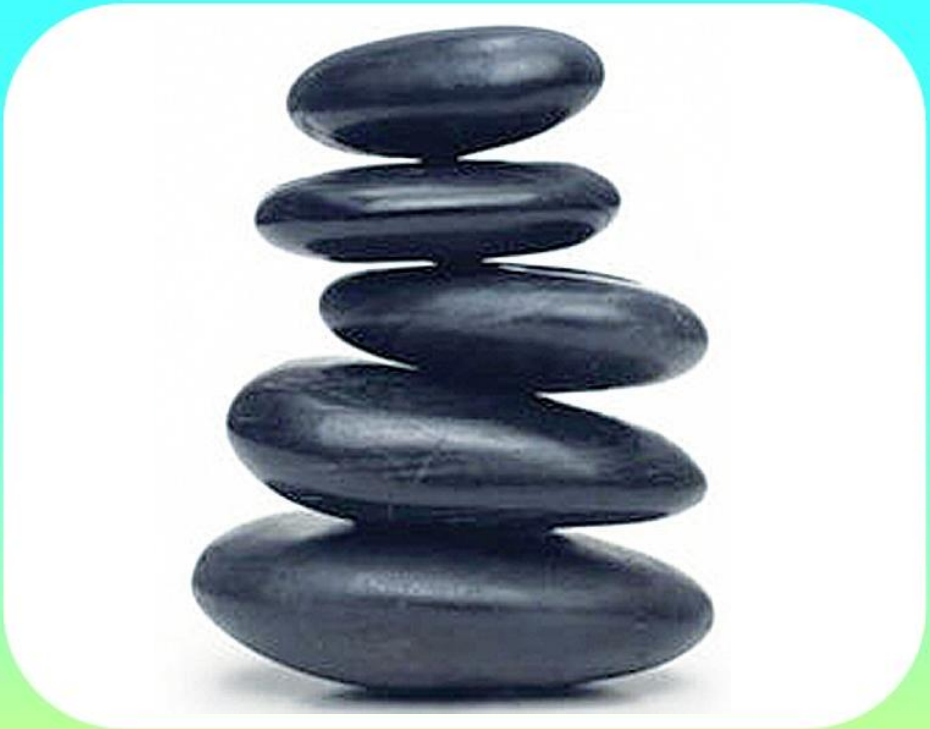

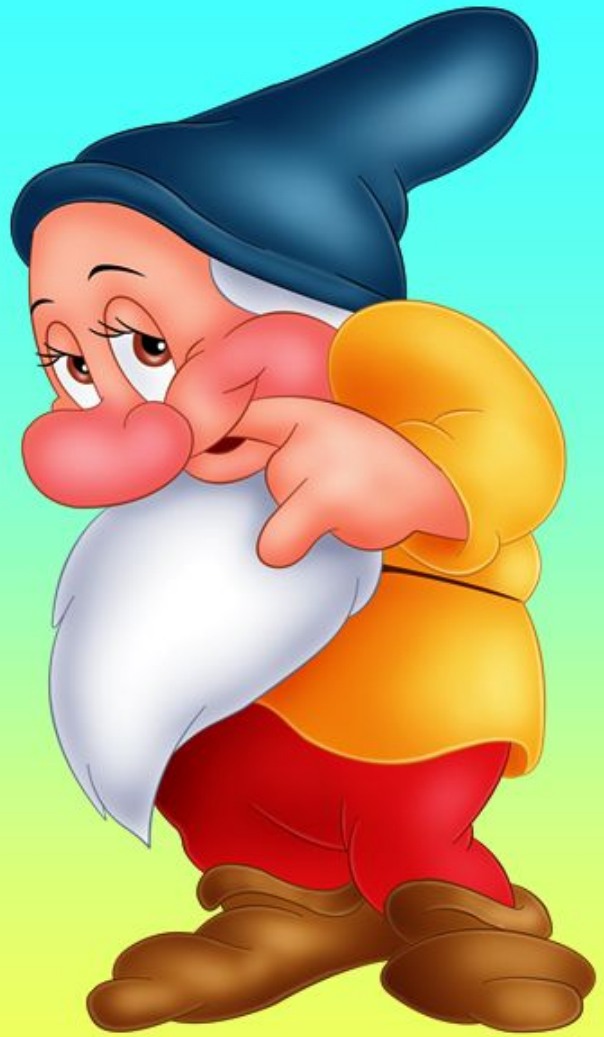

1 2 3 4 5 6 7 8 9 10

Меню

Вперёд

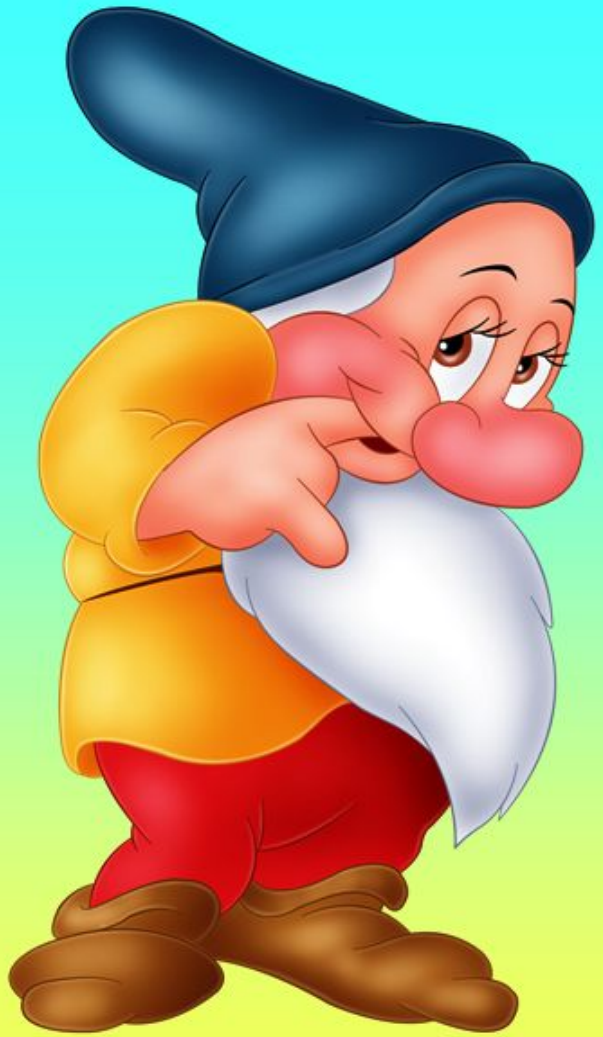

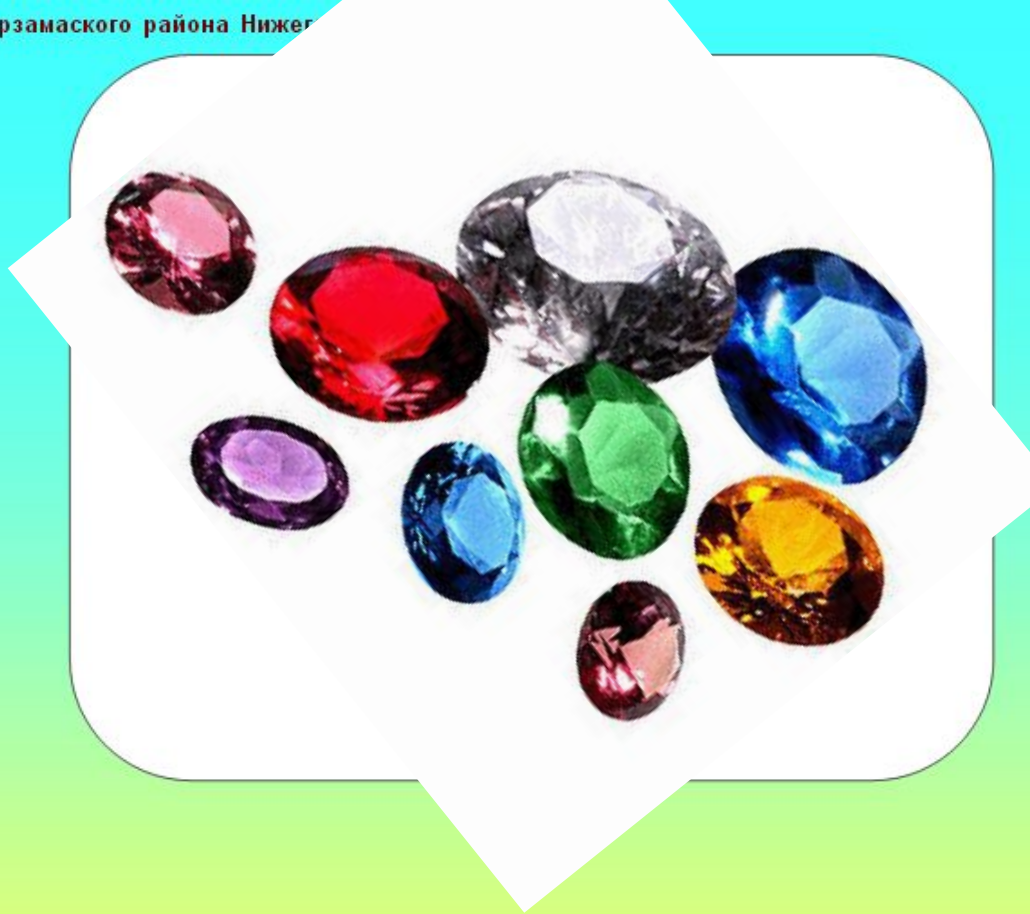

1 2 3 4 5 6 7 8 9 10

Меню

Вперёд

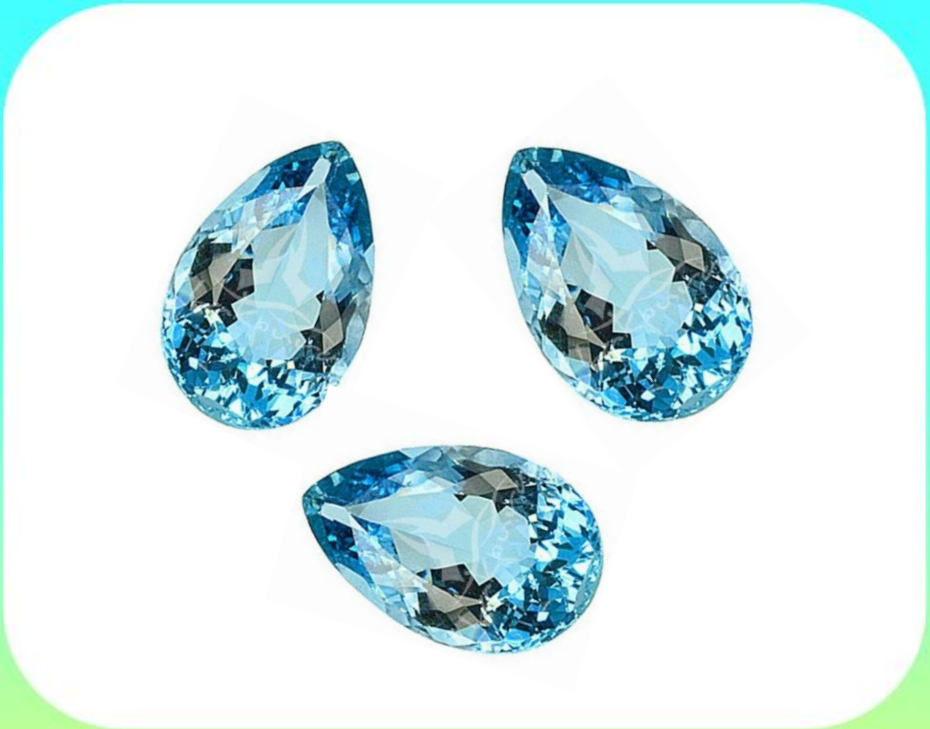

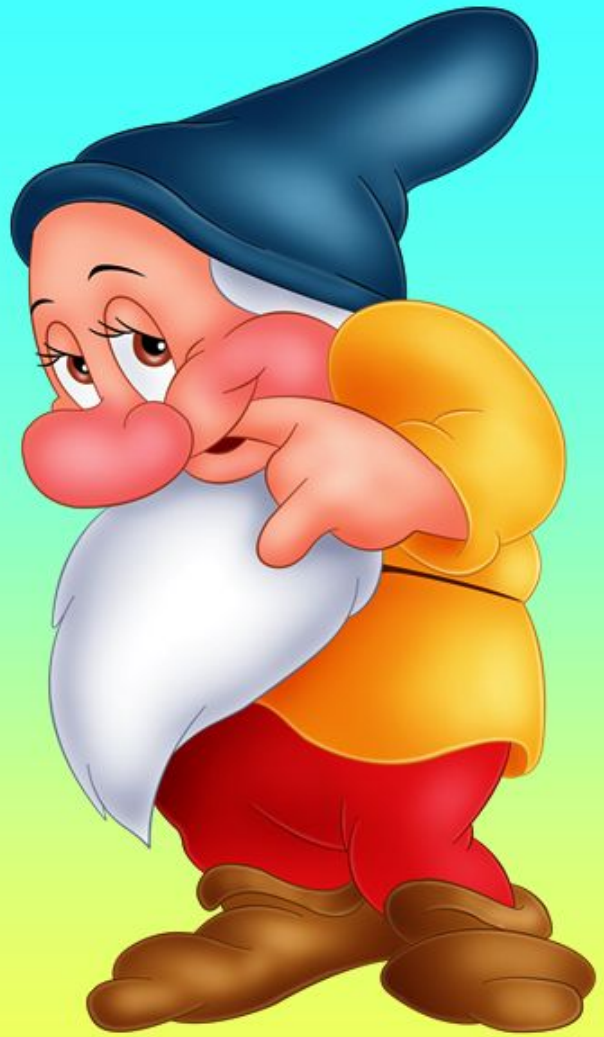

1 2 3 4 5 6 7 8 9 10

Меню

Вперёд

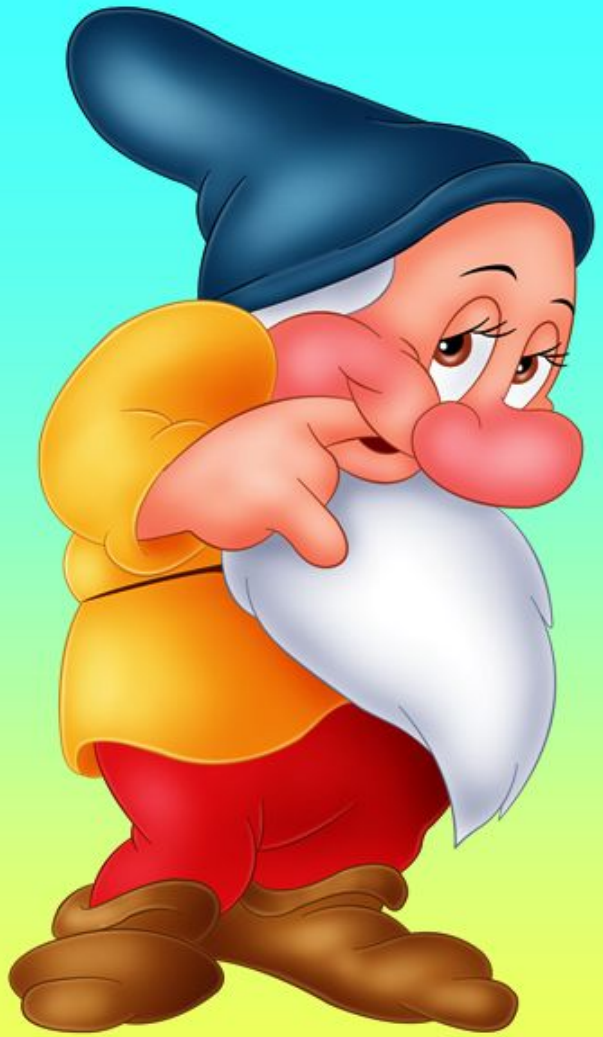

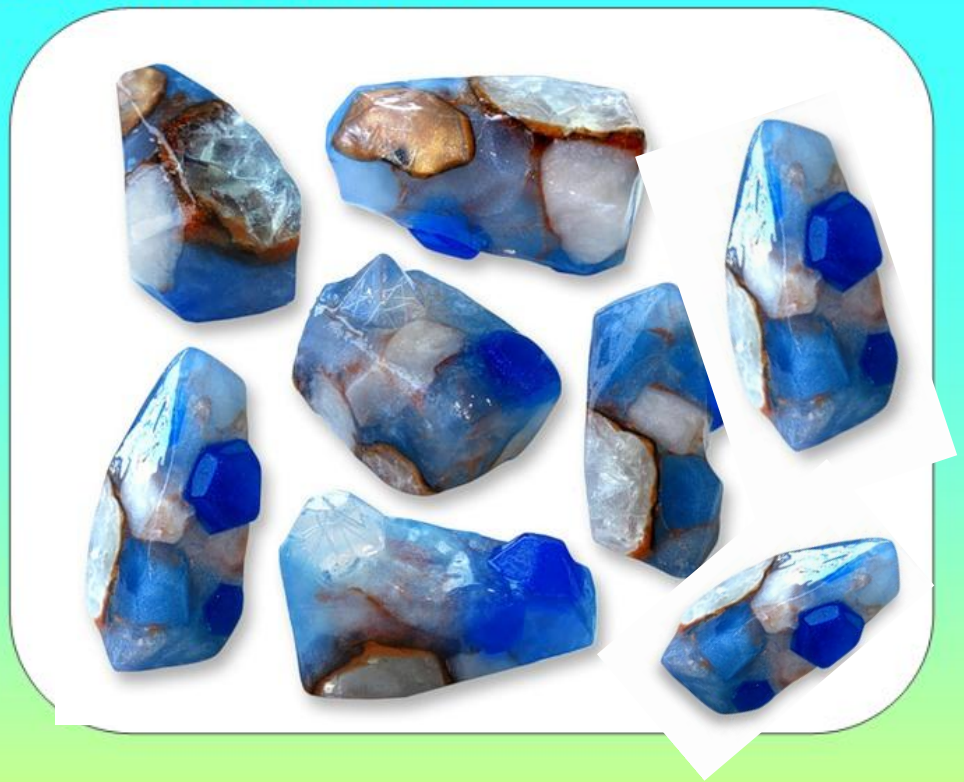

1 2 3 4 5 6 7 8 9 10

Меню

Вперёд

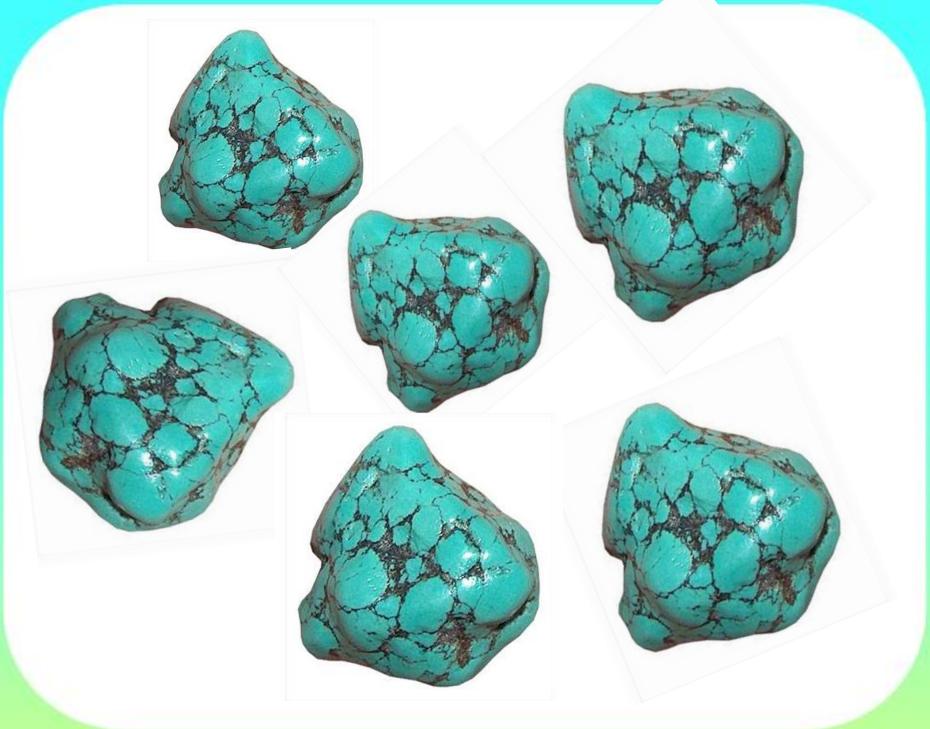

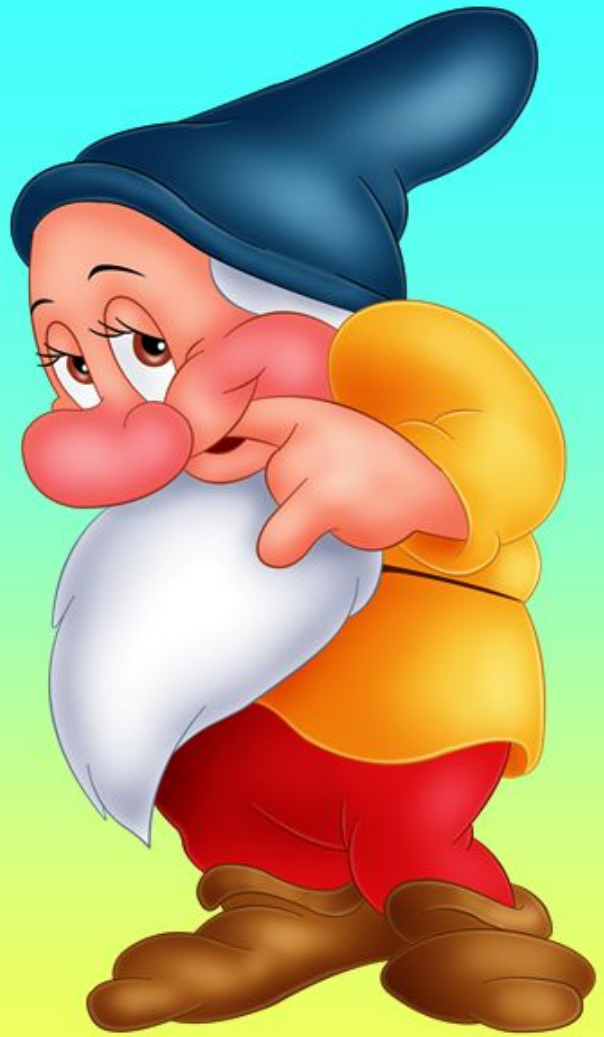

1 2 3 4 5 6 7 8 9 10

Меню

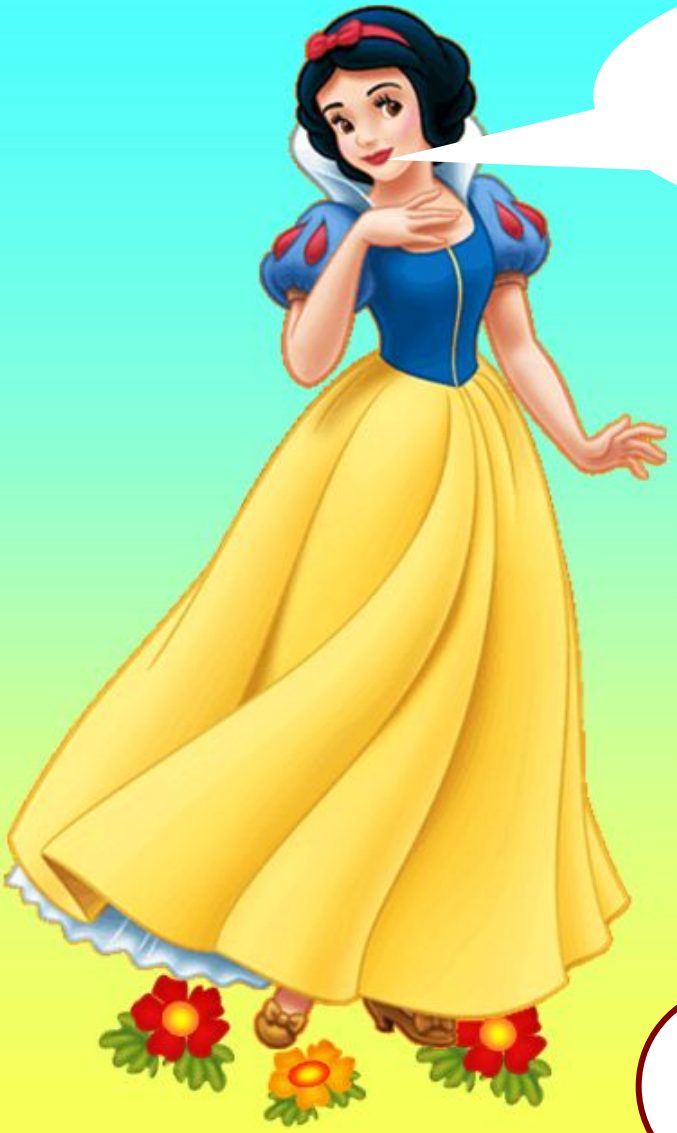

Сосчитай, сколько треугольников в фигуре, изображённой на рисунке.

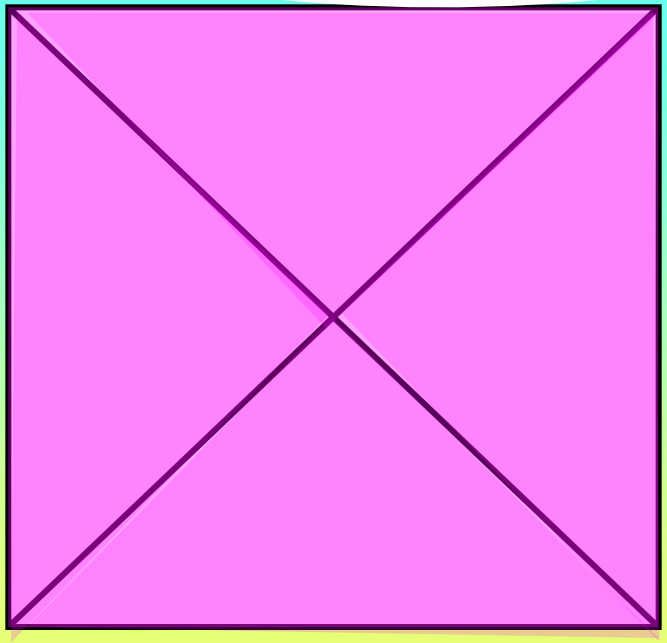

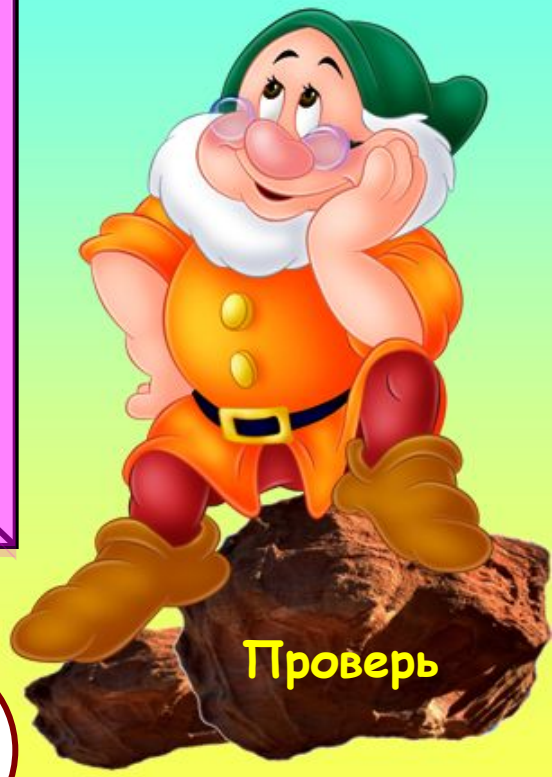

4 8 6

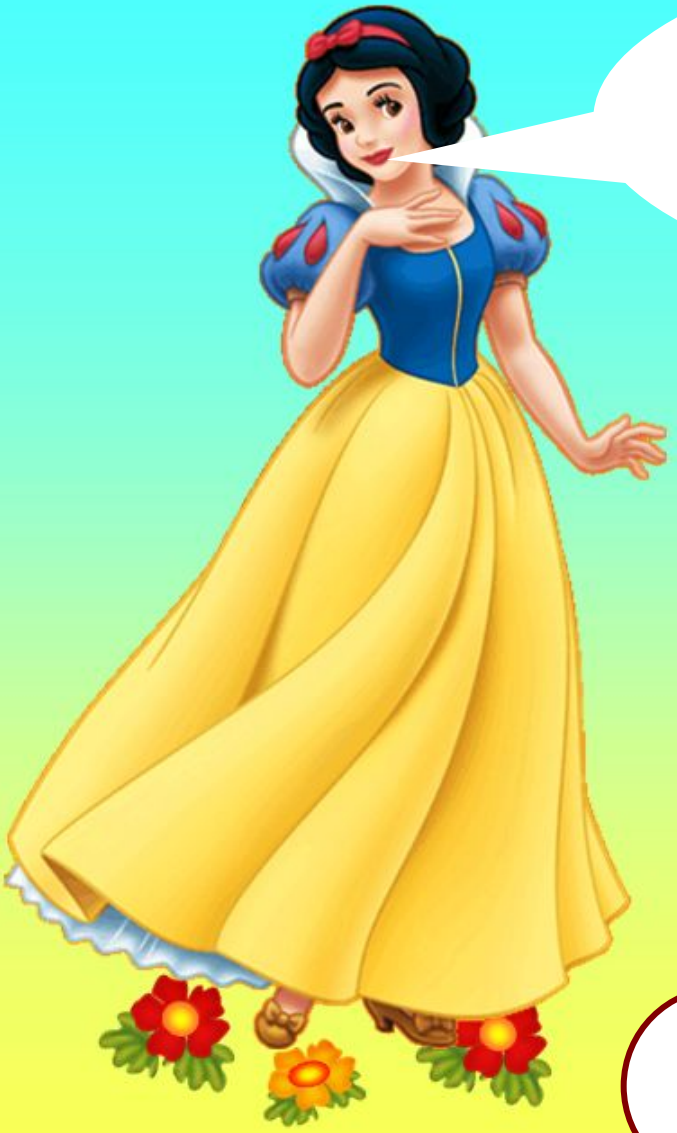

Сосчитай, сколько четырёхугольников в фигуре, изображённой на рисунке.

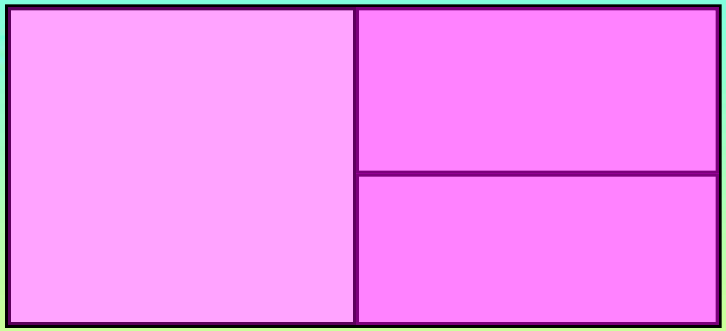

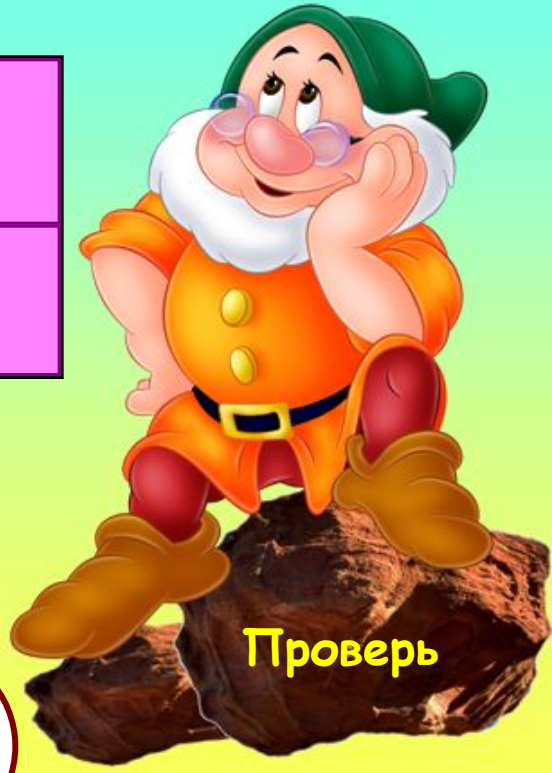

5 3 4

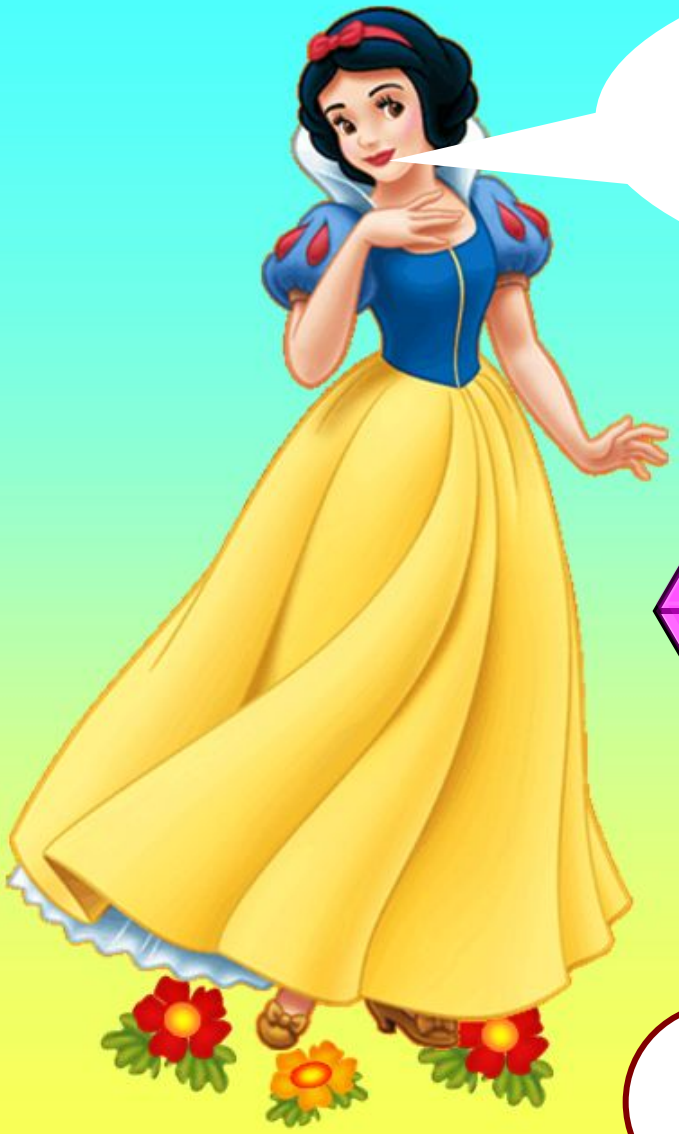

Сосчитай, сколько четырёхугольников в фигуре, изображённой на рисунке.

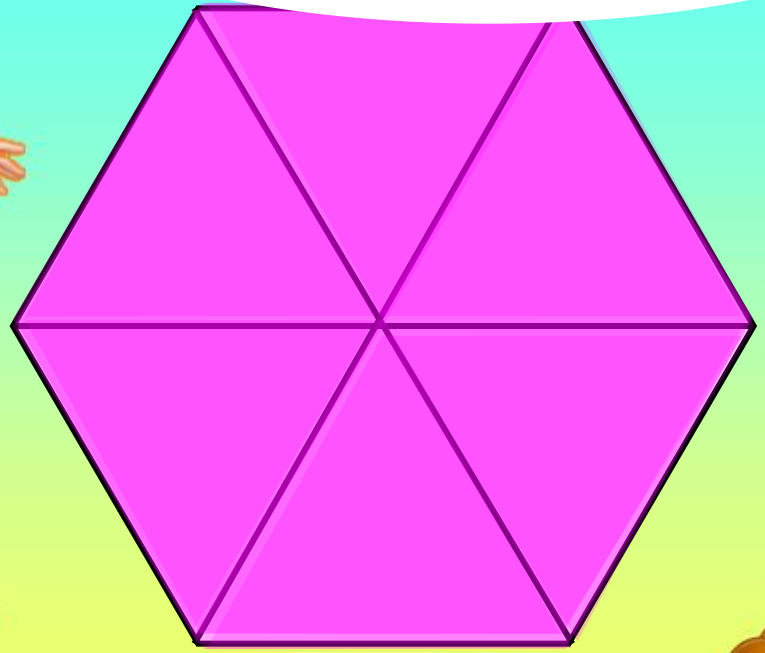

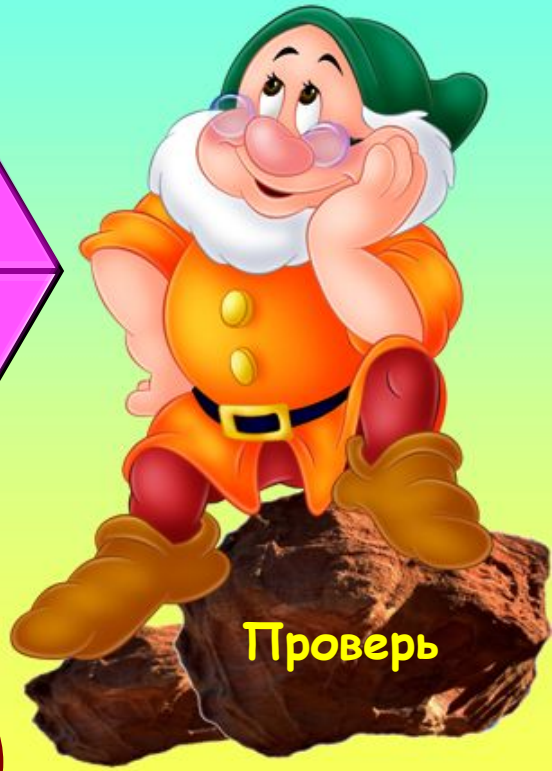

4

6

1
2

Меню

До новых встреч!

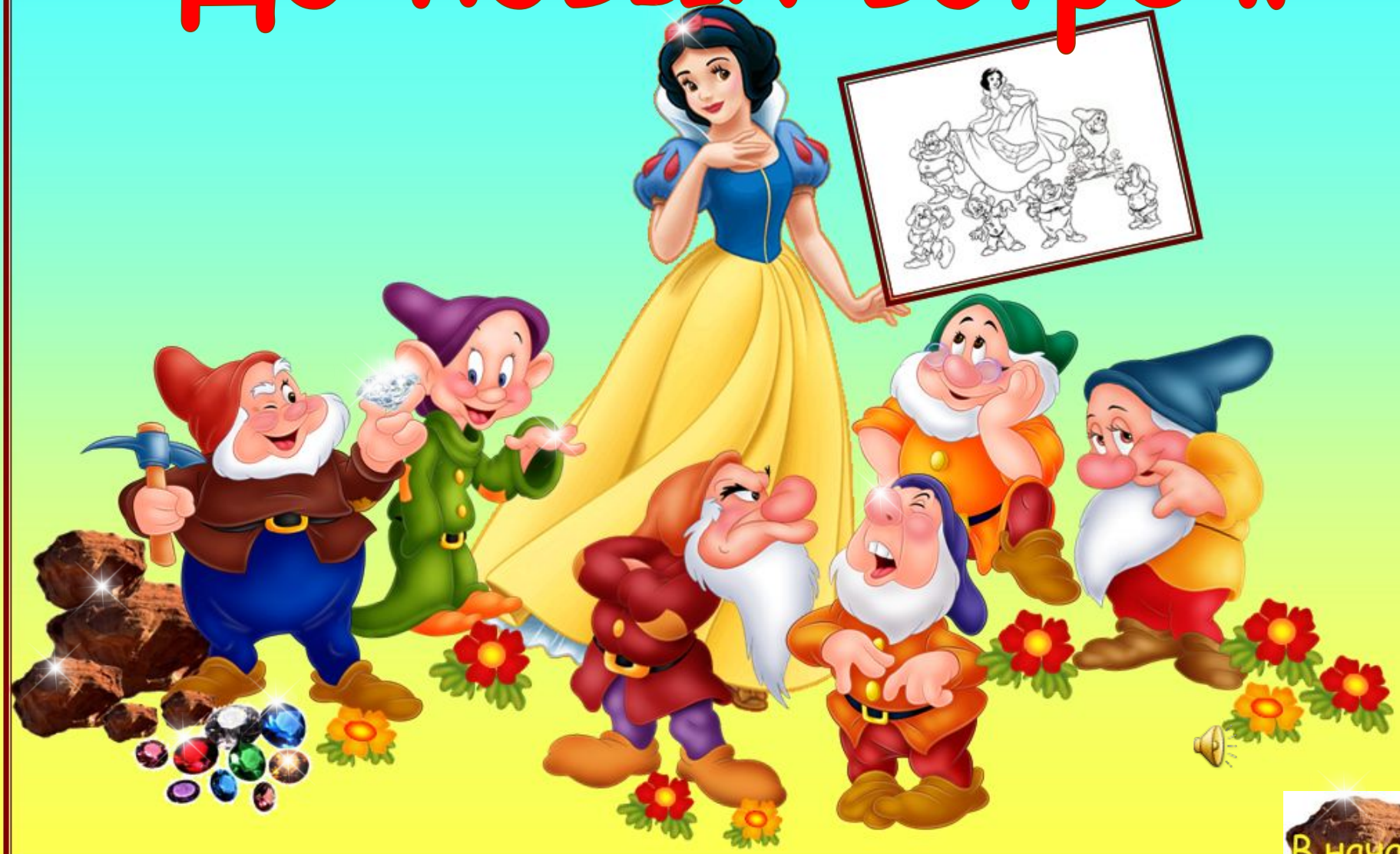

Галкина Инна Анатольевна, учитель начальных классов высшей квалификационной категории

Источники

- **Автор набора отрисовок «Герои Диснея. 7 гномов» - Lissa**
- **Самоцветы -** http://xfilespress.com/Data/Sites/1/userfiles/57/%D0%B0%D0%B0%D0%B0%D0%B0%D0%B0%D0%B0%D0%B0%D0%B0%D0%B0%D1%8D%D0%B7%D0%BE%D1%82%D0%B5%D1%80%D0%B8%D0%BA%D0%B0/27%D0%BB%D1%83%D0%BD%D0%B4%D0%B5%D0%BD%D1%8C/0_96e86_5e1ced43_xl.jpg
- http://www.gsi.ie/NR/rdonlyres/E8A60297-64F2-4FEF-AF25-C12266F2F2BC/0/diamond.jpg
- http://ivanovoivanovo.ru/wp-content/uploads/2012/08/%D1%80%D1%83%D0%B1%D0%B8%D0%BD-%D0%B8%D0%B2%D0%B0%D0%BD%D0%BE%D0%B2%D0%BE.jpg
- http://www.khakani.net/graphics/gems.jpg
- http://photo.fabrikaglamura.ru/thumbs/ul/7/2/866/692107.png
- http://www.worldgold.ru/img/library/01_agat.jpg
- http://dreamworlds.ru/uploads/posts/2011-01/1294150125_f108e1ccf661f10191b42db093a35bcf1.jpg
- http://artdeco2011.ru/wp-content/uploads/2011/11/64.jpg
- http://www.gemstor.lv/uploads/files/filemanager/845031_amethyst.jpg
- http://lagran-gem.com.ua/userfiles/image/katalog/vid_minerala/biruza.png
- http://img7.proshkolu.ru/content/media/pic/std/4000000/3092000/3091200-495371082c75261e.jpg
- http://www.moscowsothebysrealty.ru/upload/iblock/5fa/5fa282876fef0c589a1e0ef48b8cd237.jpg
- http://cdn.zmescience.com/wp-content/uploads/2009/11/carnelian_-_tumble_polished_stone.jpg
- http://www.worldgold.ru/img/library/spinel.jpg
- http://sambookold.ucoz.ru/_nw/0/38777931.jpg
- **камни** - http://www.porjati.ru/uploads/posts/2011-06/thumbs/1307289787_1.jpg
- http://img-fotki.yandex.ru/get/5400/lady-may2006.10e/0_6409e_b108bb27_XL
- **яблоко** - http://missbazmjow.webs.com/Apple.png
- **колдунья** - http://images1.wikia.nocookie.net/__cb20100425192644/disney/images/4/4c/TheWitch.png
- **песня «Гномики»** - http://topotushki.ucoz.ru/pesny/delpfin/gnomiki.mp3
- **раскраски** - http://www.jocurisimple.ro/planse-de-colorat/2985.jpg
- http://www.kids-country.ru/images/photos/medium/20402b633c7e70a7a901b5f8f22fba41.jpg
- http://img0.liveinternet.ru/images/attach/c/3/75/334/75334748_large_SnowWhite44gif.jpg
- http://rl.foto.radikal.ru/0709/f9/f226c0d8d3f1.jpg
- http://i2.guns.ru/forums/icons/forum_pictures/003837/3837541.gif
- http://www.lepim-risyem.ru/raskraski/00081.jpg
- http://rl.foto.radikal.ru/0709/e7/bcaa46296777.jpg

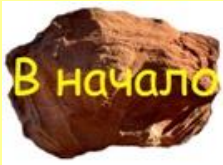