Повторение

Задания 1,2,3,4,8,9

Рассказ, набранный на компьютере, содержит 2 страницы, на каждой странице 32 строки, в каждой строке 64 символа. Определите информационный объём рассказа в Кбайтах в одной из кодировок Unicode, в которой каждый символ кодируется 16 бит.

Статья, набранная на компьютере, содержит 10 страниц, на каждой странице 32 строк, в каждой строке 48 символов. В одном из представлений Unicode каждый символ кодируется 16 битами. Определите информационный объём статьи в Кбайтах в этом варианте представления Unicode.

В одной из кодировок Unicode каждый символ кодируется 16 битами. Ваня написал текст (в нём нет лишних пробелов):

«Уфа, Азов, Пермь, Белово, Вологда, Камбарка, Соликамск — города России». Ученик вычеркнул из списка название одного из городов. Заодно он вычеркнул ставшие лишними запятые и пробелы — два пробела не должны идти подряд.

При этом размер нового предложения в данной кодировке оказался на 22 байта меньше, чем размер исходного предложения. Напишите в ответе вычеркнутое название города России.

От разведчика была получена следующая информация радиограмма, переданная с использованием азбуки Морзе:

1 1 1 1 0 0 1 0 0 1 1 0 0 0

При передаче радиограммы было потеряно разбиение на буквы, но известно, что в радиограмме использовались только следующие буквы:

Определите текст радиограммы. В ответе укажите, сколько букв было в исходной радиограмме.

Е	Н	О	З	Щ
0	10	111	1100	1101

Ваня шифрует русские слова, записывая вместо каждой буквы её номер в алфавите (без пробелов). Номера букв даны в таблице.

А 1	И 11	У 21	Э 31
Б 2	К 12	Ф 22	Ю 32
В 3	Л 13	Х 23	Я 33
Г 4	М 14	Ц 24	
Д 5	Н 15	Ч 25	
Е 6	О 16	Ш 26	
Ё 7	П 17	Щ 27	
Ж 8	Р 18	Ъ 28	
З 9	С 19	Ы 29	
И 10	Т 20	Ь 30	

Некоторые шифровки можно расшифровать несколькими способами Например, 311333 может означать «ВАЛЯ», а может — «ЭЛЯ», а может — «ВААВВВ».

Даны 4 шифровки:

9828210

5103115

1213131

3102030

Только одна из них расшифровывается единственным способом. Найдите её и расшифруйте. Получившееся слово запишите в качестве ответа.

Напишите наименьшее целое число, для которого истинно высказывание:
НЕ(Число < 100) **И НЕ** (Число нечётное)?

Напишите наибольшее целое число *x*, для которого истинно высказывание:

НЕ ($X < 4$) **И НЕ** ($X >= 9$).

Напишите наименьшее целое число *x*, для которого истинно высказывание:

($X > 2$) **И НЕ** ($X > 13$).

Между населёнными пунктами A, B, C, D, E, F построены дороги, протяжённость которых приведена в таблице:

	A	**B**	**C**	**D**	**E**	**F**
A		7	2	2	5	5
B	7		2			
C	2	2		1		
D	2		1		1	
E	5			1		1
F	5				1	

Определите длину кратчайшего пути между пунктами A и F (при условии, что передвигаться можно только по построенным дорогам).

Между населёнными пунктами A, B, C, D, E построены дороги, протяжённость которых (в километрах) приведена в таблице.

Определите длину кратчайшего пути между пунктами A и B. Передвигаться можно только по дорогам, протяжённость которых указана

	A	B	C	D	E
A		5	1	3	
B	5			4	1
C	1				1
D	3	4			1
E		1	1	1	

Между населёнными пунктами A, B, C, D, E построены дороги, протяжённость которых (в километрах) приведена в таблице: Определите длину кратчайшего пути между пунктами A и E. Передвигаться можно только по дорогам, протяжённость которых указана в таблице.

	A	B	C	D	E
A		2	5	1	
B	2		1		
C	5	1		3	2
D	1		3		
E			2		

В языке запросов поискового сервера для обозначения логической операции «ИЛИ» используется символ «|», а для обозначения логической операции «И» — символ «&».

В таблице приведены запросы и количество найденных по ним страниц некоторого сегмента сети Интернет.

Какое количество страниц (в тысячах) будет найдено по запросу

Скорпион & Козерог?

Считается, что все запросы выполнялись практически одновременно, так что набор страниц, содержащих все искомые слова, не изменялся за время выполнения запросов.

Запрос	**Найдено страниц (в тысячах)**
Скорпион	3300
Козерог	1900
Скорпион | Козерог	4300

В языке запросов поискового сервера для обозначения логической операции «ИЛИ» используется символ «|», а для логической операции «И» — символ «&».

Какое количество страниц (в тысячах) будет найдено по запросу *Хорватия*? Считается, что все запросы выполнялись практически одновременно, так что набор страниц, содержащих все искомые слова, не изменялся за время выполнения запросов.

Запрос	**Количество страниц (тыс.)**
Сербия & Хорватия	500
Сербия|Хорватия	3000
Сербия	2000

В языке запросов поискового сервера для обозначения логической операции «ИЛИ» используется символ «|», а для обозначения логической операции «И» — символ «&». В таблице приведены запросы и количество найденных по ним страниц некоторого сегмента сети Интернет. Какое количество страниц (в тысячах) будет найдено по запросу

Угол & Прямая?

Считается, что все запросы выполнялись практически одновременно, так что набор страниц, содержащих все искомые слова, не изменялся за время выполнения запросов.

Запрос	**Найдено страниц (в тысячах)**
Угол | Прямая	180
Угол	60
Прямая	140

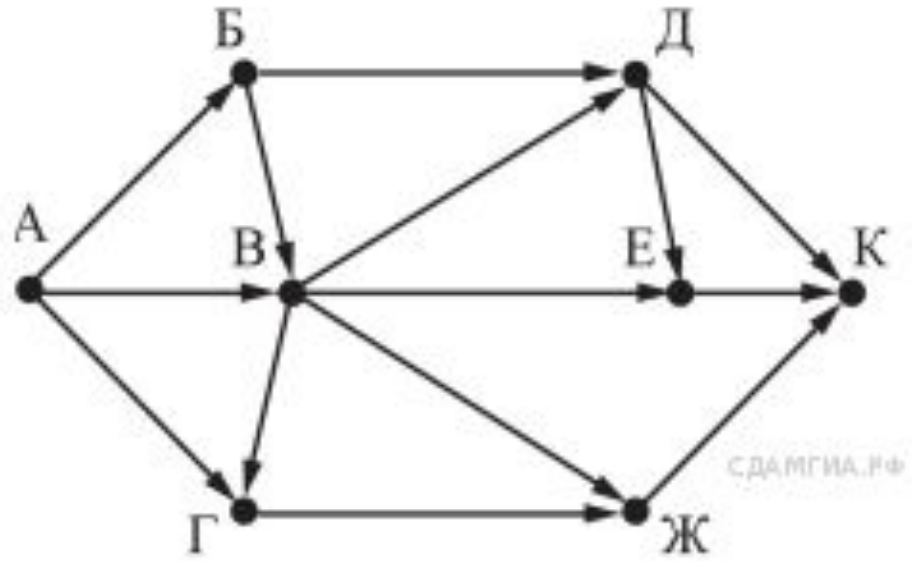

На рисунке — схема дорог, связывающих города А, Б, В, Г, Д, Е, Ж и К. По каждой дороге можно двигаться только в одном направлении, указанном стрелкой. Сколько существует различных путей из города А в город К, проходящих через город В?

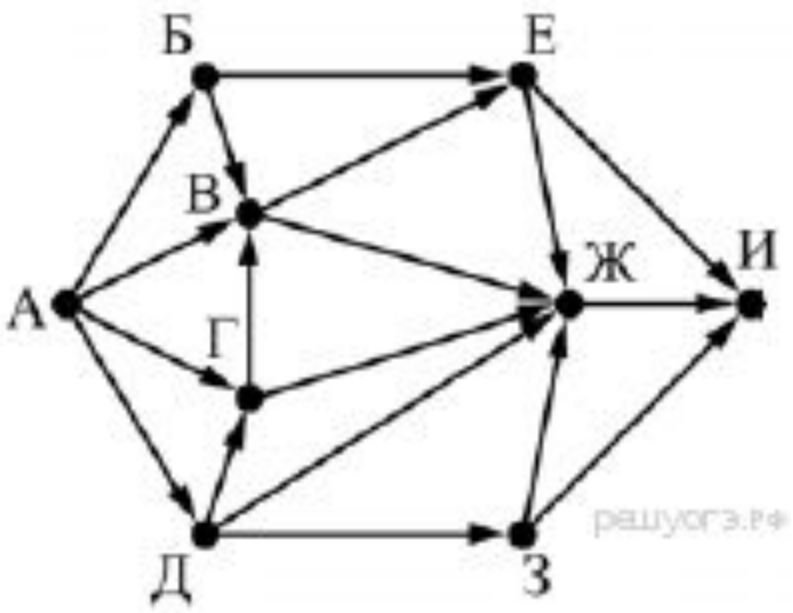

На рисунке — схема дорог, связывающих города А, Б, В, Г, Д, Е, Ж, З и И. По каждой дороге можно двигаться только в одном направлении, указанном стрелкой. Сколько существует различных путей из города А в город И, проходящих через город В?

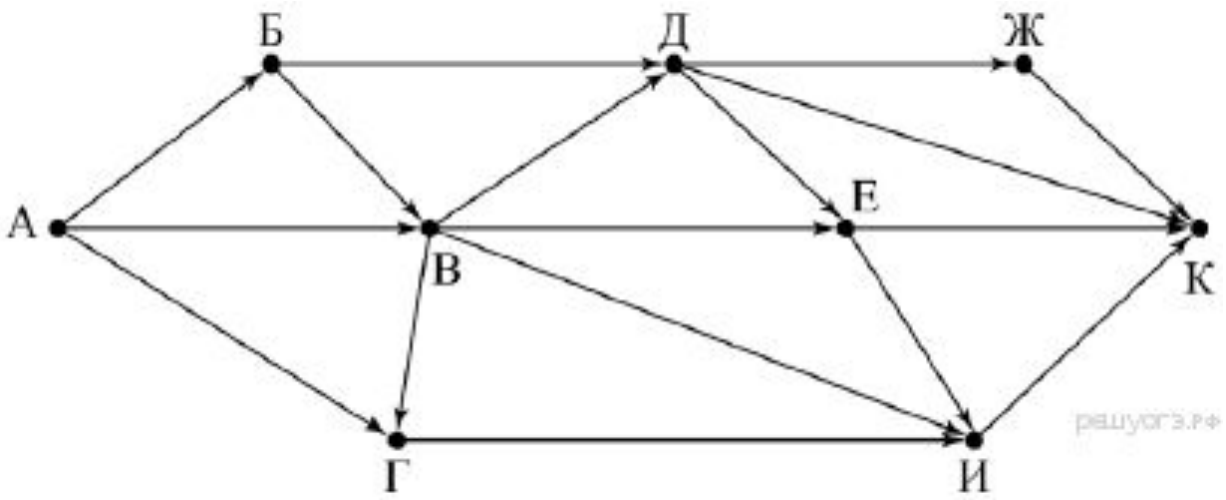

На рисунке — схема дорог, связывающих города А, Б, В, Г, Д, Е, Ж, И, К. По каждой дороге можно двигаться только в одном направлении, указанном стрелкой. Сколько существует различных путей из пункта А в пункт К, не проходящих через пункт Е?

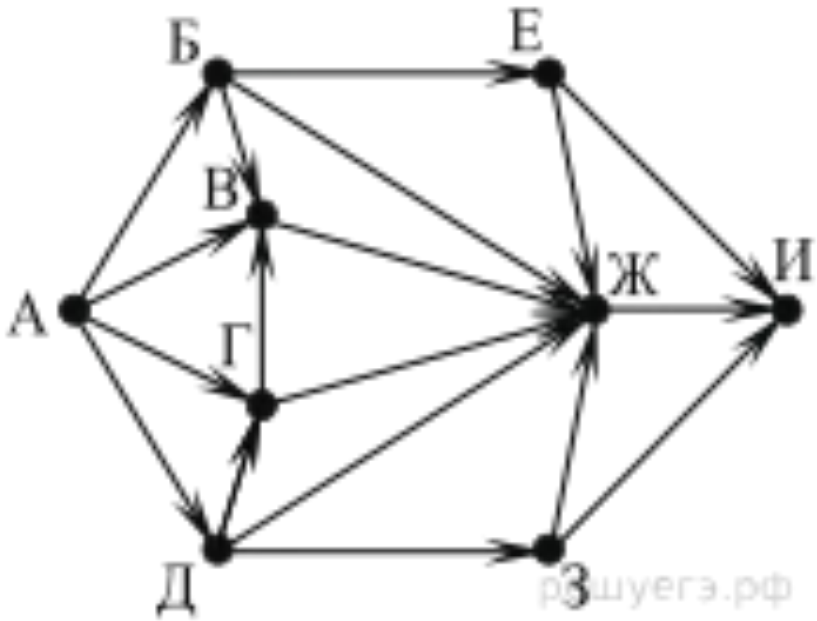

На рисунке — схема дорог, связывающих города А, Б, В, Г, Д, Е, Ж, З, И. По каждой дороге можно двигаться только в одном направлении, указанном стрелкой. Сколько существует различных путей из города А в город И, проходящих через город Ж?

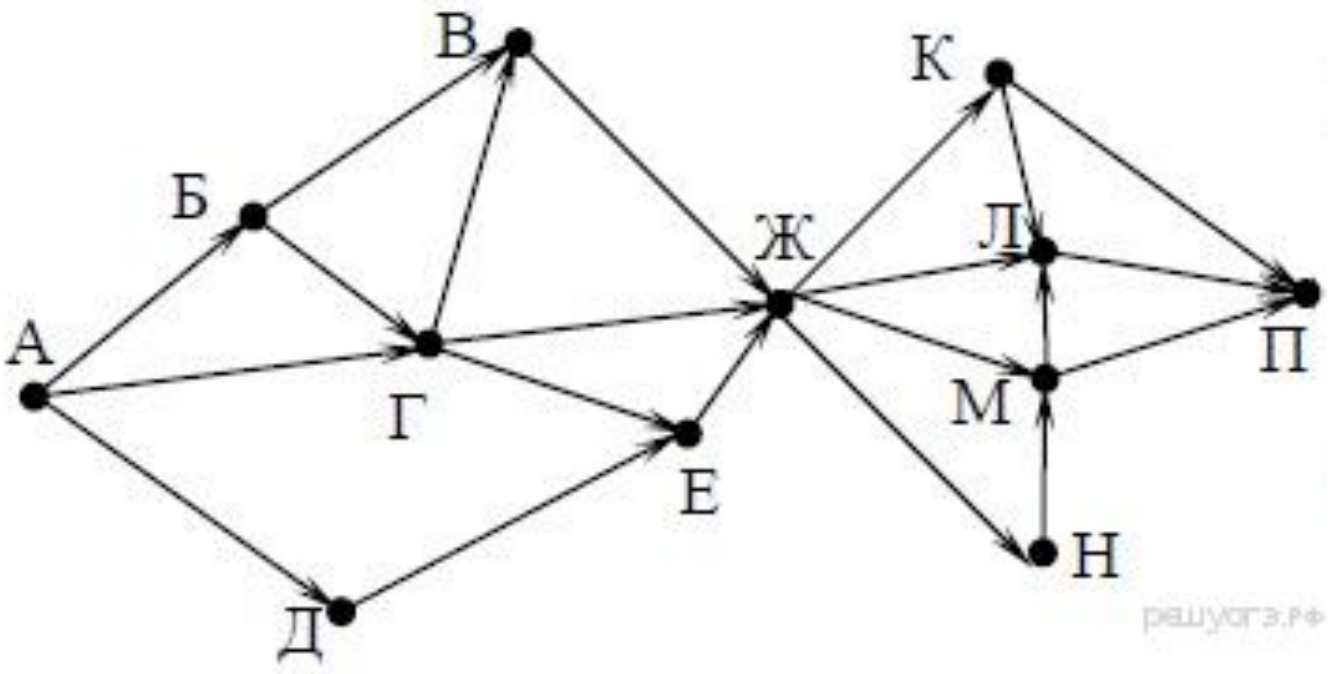

На рисунке — схема дорог, связывающих города А, Б, В, Г, Д, Е, Ж, К, Л, М, Н, П. По каждой дороге можно двигаться только в одном направлении, указанном стрелкой.
Сколько существует различных путей из города А в город П, проходящих через город Л?

Информационно-коммуникационные технологии

Задание 7

Доступ к файлу **look.jpg**, находящемуся на сервере **birthday.ru**, осуществляется по протоколу **http**. Фрагменты адреса файла закодированы буквами от А до Ж. Запишите последовательность этих букв, кодирующую адрес указанного файла в сети Интернет.

А) look
Б) ://
В) ru
Г) http
Д) .jpg
Е) /
Ж) birthday.

Доступ к файлу **name.gif**, находящемуся на сервере **jour.com**, осуществляется по протоколу **ftp**. Фрагменты адреса файла закодированы буквами от А до Ж. Запишите последовательность этих букв, кодирующую адрес указанного файла в сети Интернет.

А) .com
Б) ftp
В) jour
Г) /
Д) ://
Е) .gif
Ж) name

Доступ к файлу **test.xls**, находящемуся на сервере **school.org**, осуществляется по протоколу **ftp**. Фрагменты адреса файла закодированы цифрами от 1 до 7. Запишите последовательность этих цифр, кодирующую адрес указанного файла в сети Интернет.

1) test
2) school
3) /
4) ://
5) .org
6) .xls
7) ftp

Доступ к файлу **fish.gif**, находящемуся на сервере **cafe.com**, осуществляется по протоколу **http**. Фрагменты адреса файла закодированы буквами от А до Ж. Запишите последовательность этих букв, кодирующую адрес указанного файла в сети Интернет.

А) http
Б) ://
В) com
Г) .gif
Д) fish
Е) /
Ж) cafe.

Доступ к файлу **books.xls**, находящемуся на сервере **biblio.com**, осуществляется по протоколу **http**. Фрагменты адреса файла закодированы буквами от А до Ж. Запишите последовательность этих букв, кодирующую адрес указанного файла в сети Интернет.

А) /
Б) biblio.
В) ://
Г) http
Д) com
Е) .xls
Ж) books

Доступ к файлу paris.mp3, находящемуся на сервере love.com, осуществляется по протоколу http. Фрагменты адреса файла закодированы буквами от А до Ж. Запишите последовательность этих букв, кодирующую адрес указанного файла в сети Интернет.

А) ://
Б) /
В) love.
Г) .mp3
Д) com
Е) paris
Ж) http

Доступ к файлу jazz.mp3, находящемуся на сервере music.com, осуществляется по протоколу http. Фрагменты адреса файла закодированы буквами от А до Ж. Запишите последовательность этих букв, кодирующую адрес указанного файла в сети Интернет.

А) http
Б) com
В) jazz
Г) .mp3
Д) /
Е) music.
Ж) ://