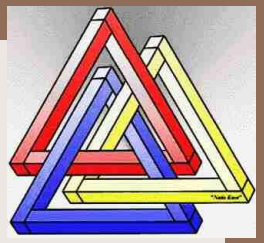

“ Предмет математики настолько серьезен, что полезно не упускать случая сделать его немного занимательным”

Блез Паскаль
французский математик

Что ни фигура, то нрав!

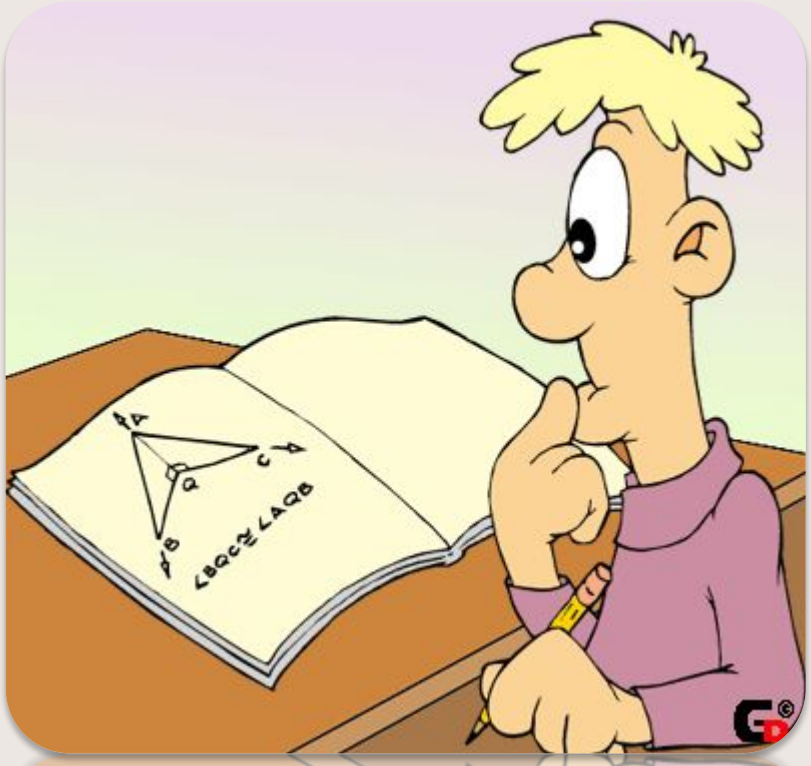

Значение по словарю Даля:

Нрав | особое, личное | особое, личное свойство

Толковый словарь русского языка. Д.Н. Ушаков

Нрав Совокупность свойств, характер

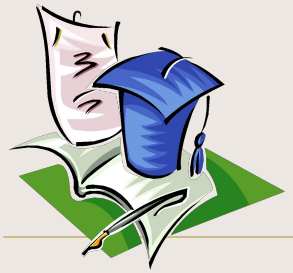

Установите соответствие между фигурой и формулой. Назовите лишнюю пару.

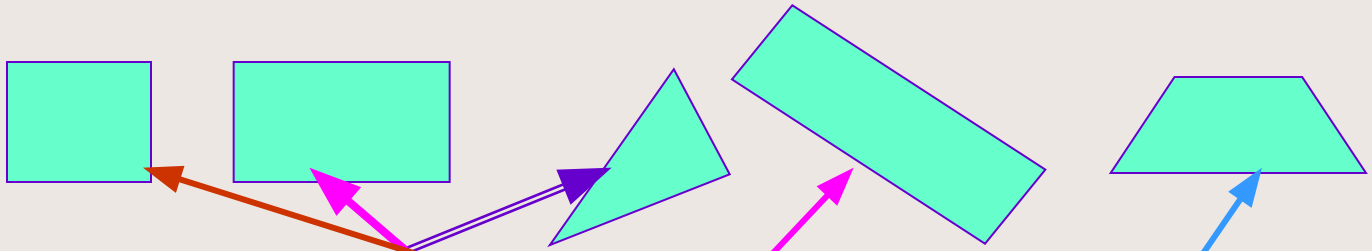

$$S = \frac{1}{2}ah$$

$$S = ab$$

$$S = a^2$$

$$S = ah$$

$$S = \frac{a+b}{2}h$$

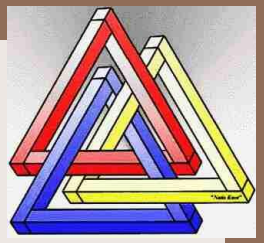

Что ни фигура, то нрав!

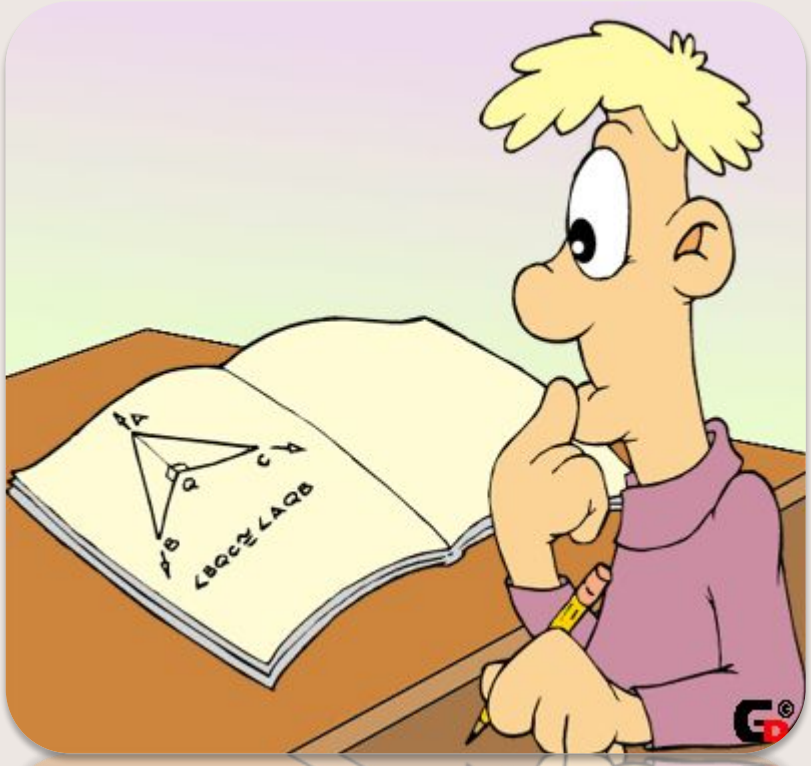

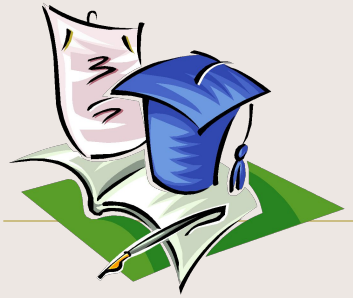

«Площадь трапеции»

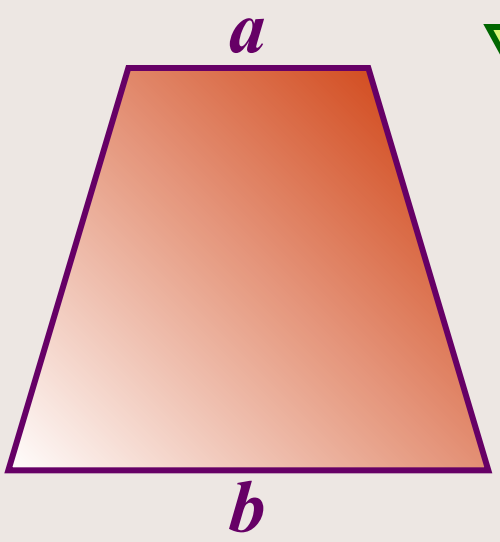

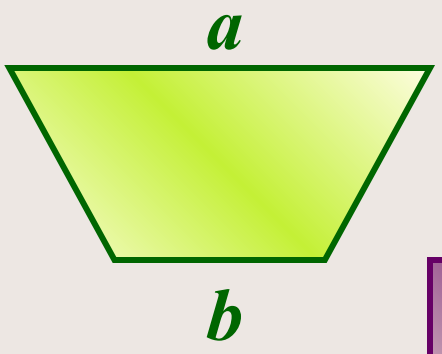

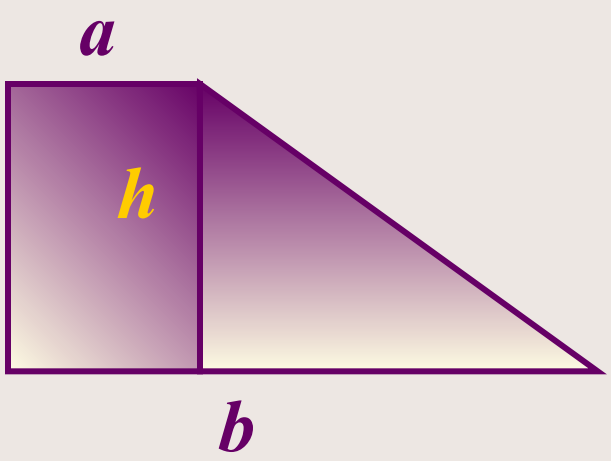

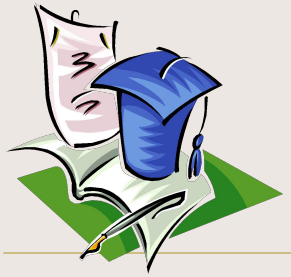

Вычислите площади указанных фигур по предложенным условиям:

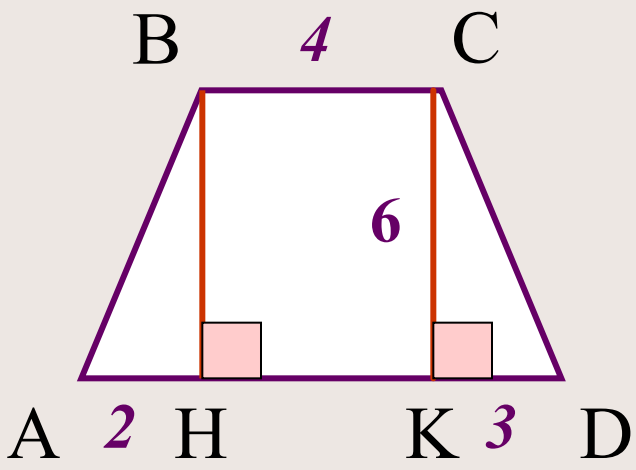

Найдите площадь трапеции ABCD

39

$$S_{ABCD} = S_{ABH} + S_{BCKH} + S_{CKD}$$

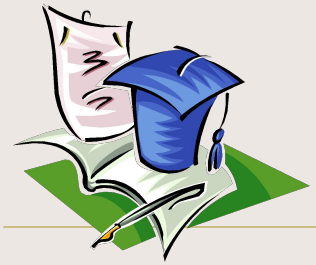

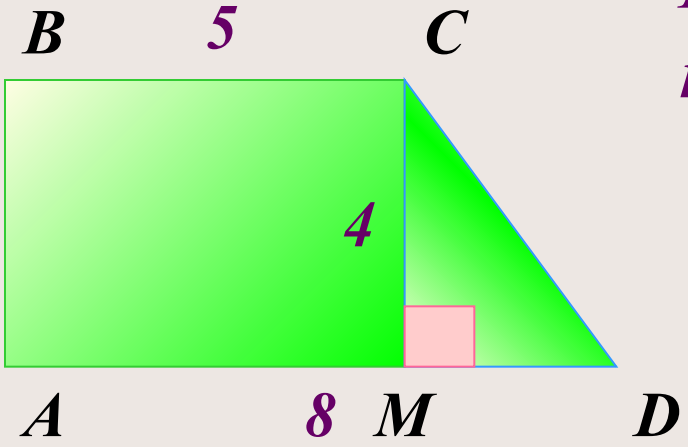

Найдите площадь трапеции ABCD

26

$$S_{ABCD} = S_{ABCM} + S_{CMD}$$

Теорема:

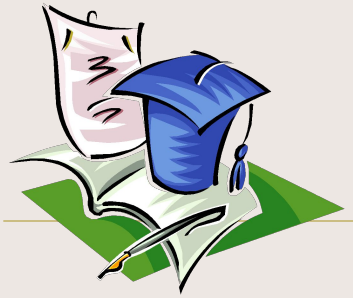

Площадь трапеции равна произведению полусуммы ее основания на высоту.

1)

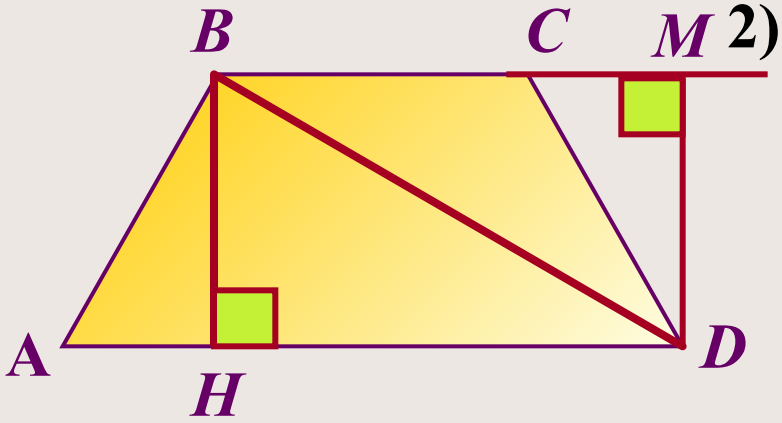

Постройте в треугольниках ABD и BCD высоты.

2)

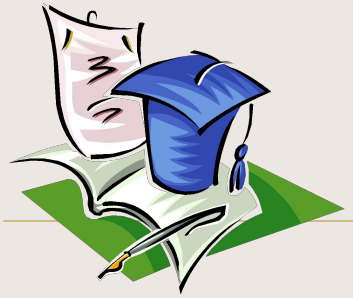

Найдите:

$$S_{ABD} =$$

$$S_{BCD} =$$

3)

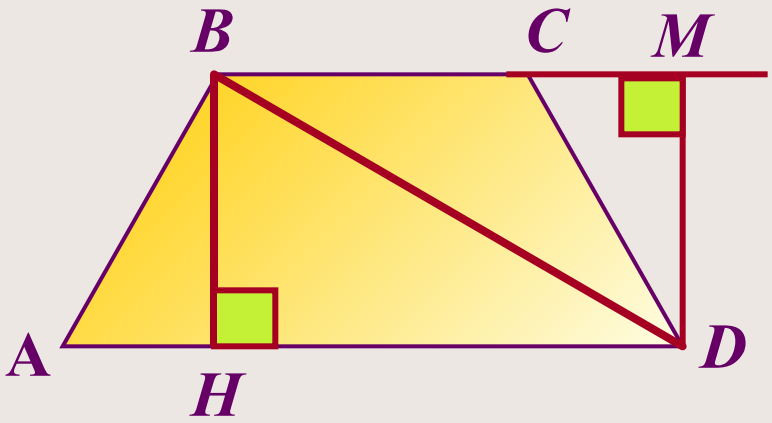

$$S_{ABCD} = S_{ABD} + S_{BCD} =$$

4) Вывод: площадь трапеции равна произведению полусуммы оснований на высоту

интересные факты

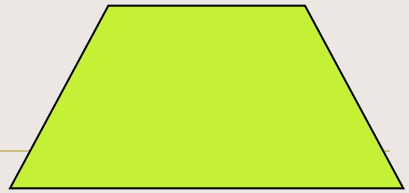

«Трапеция»- слово греческое, означавшее в древности «столик» (по-гречески, «трапедзион» - столик, обеденный стол)

В начале термин «трапеция» применяется не в современном , в другом смысле - любой четырехугольник. Трапеция в нашем смысле встречается впервые у древнегреческого математика Пасидона. В средние века трапецией называли, по Евклиду, любой четырехугольник (кроме трапеции) лишь в 18 веке слово приобретает современный смысл.

Созвездие-трапеция

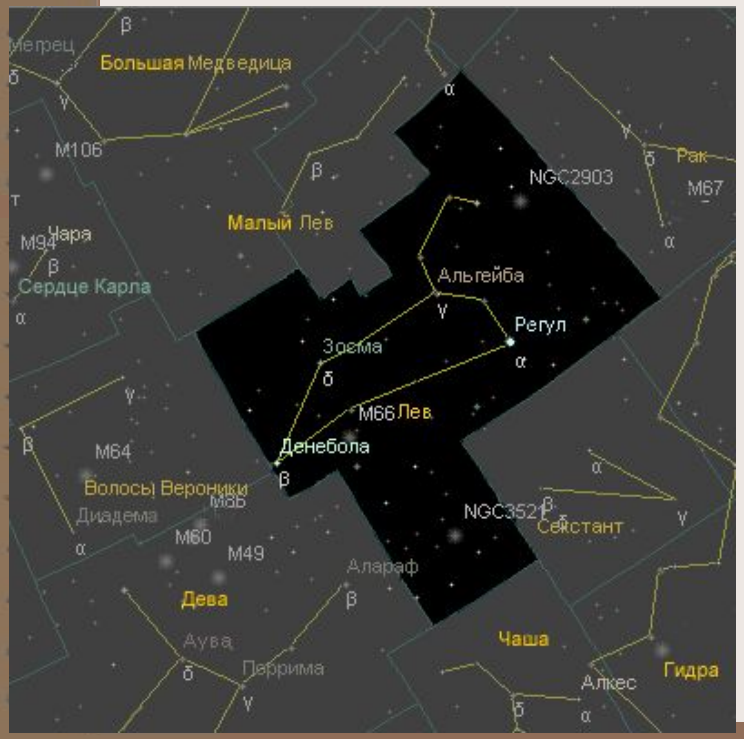

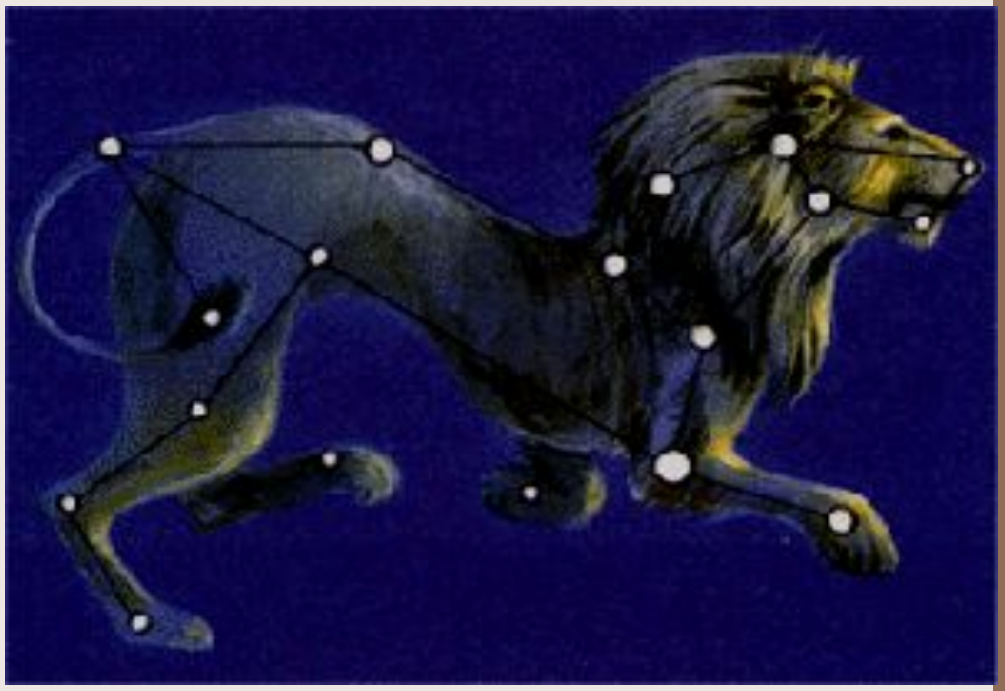

Четыре яркие звезды созвездия α, β, γ и δ располагаются в вершинах трапеции – туловища льва. А голову льва образуют звезды, располагающиеся в виде серпа. Поэтому этот астеризм и называется «серп».

Интерьер

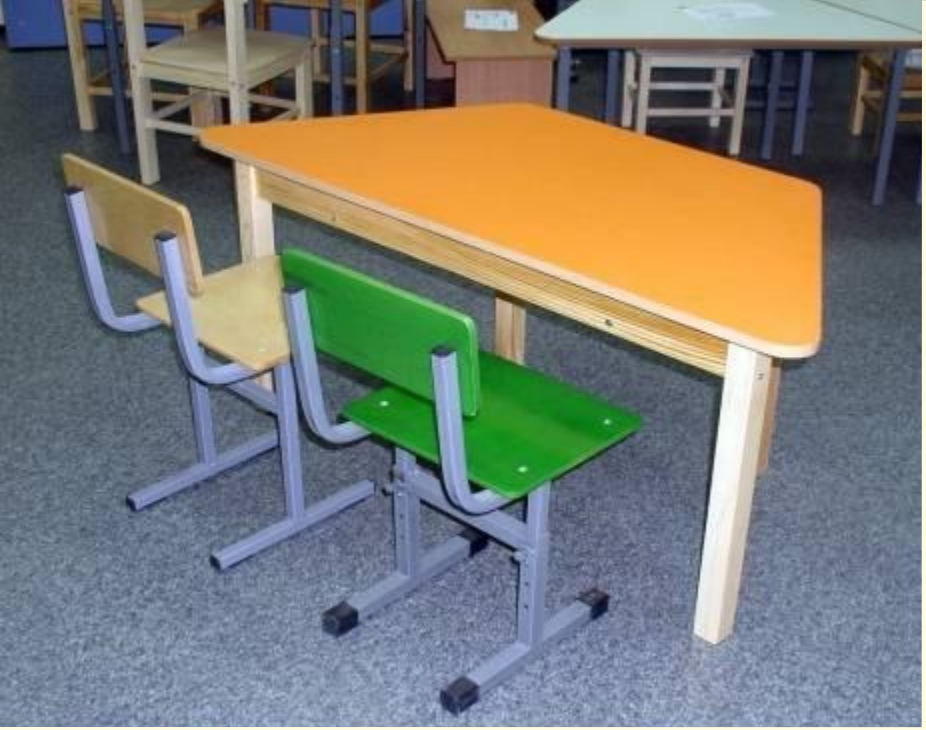

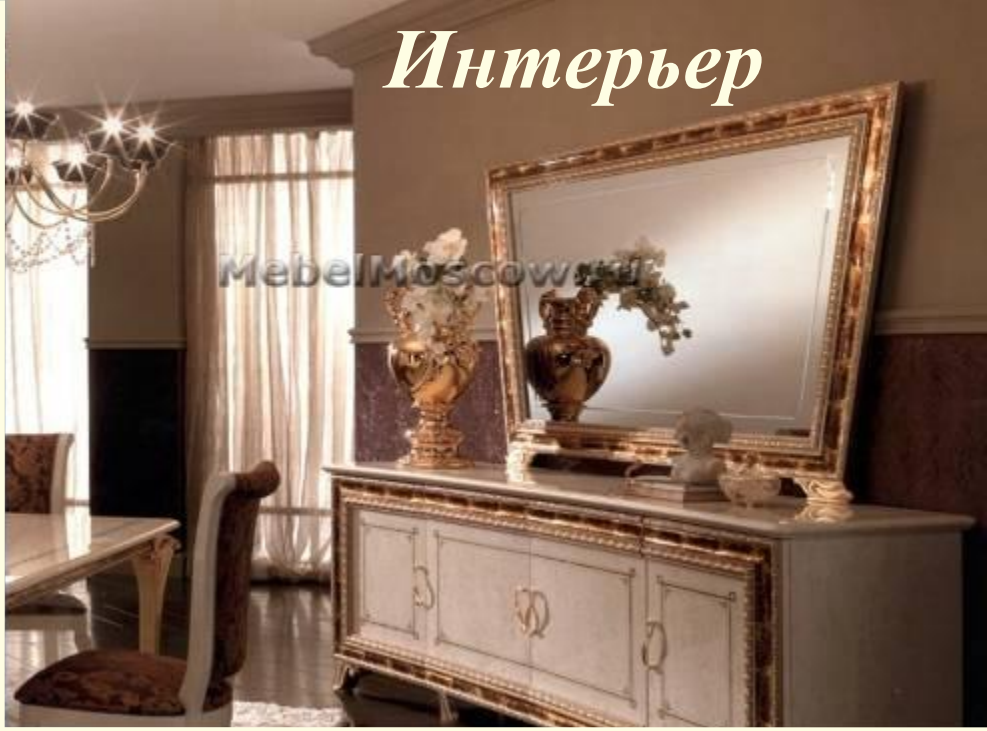

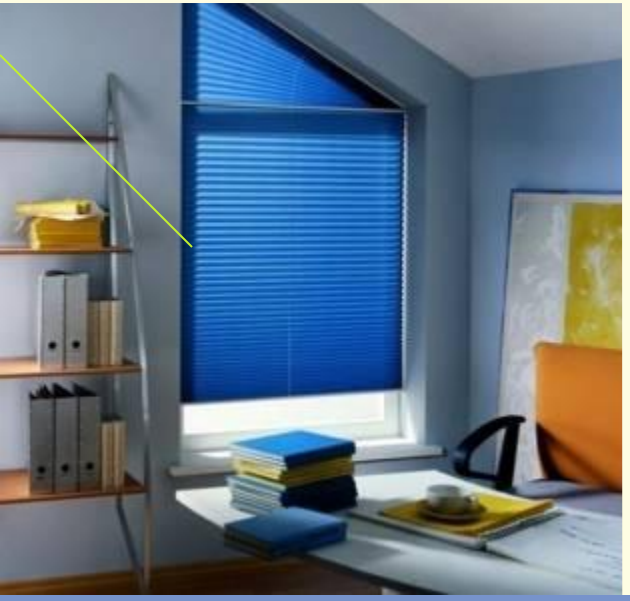

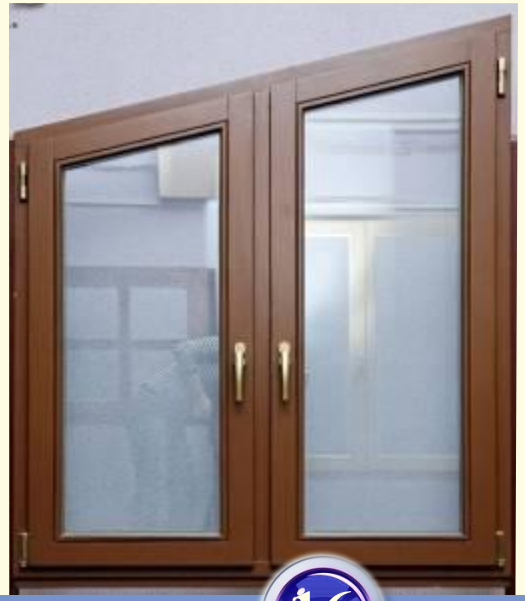

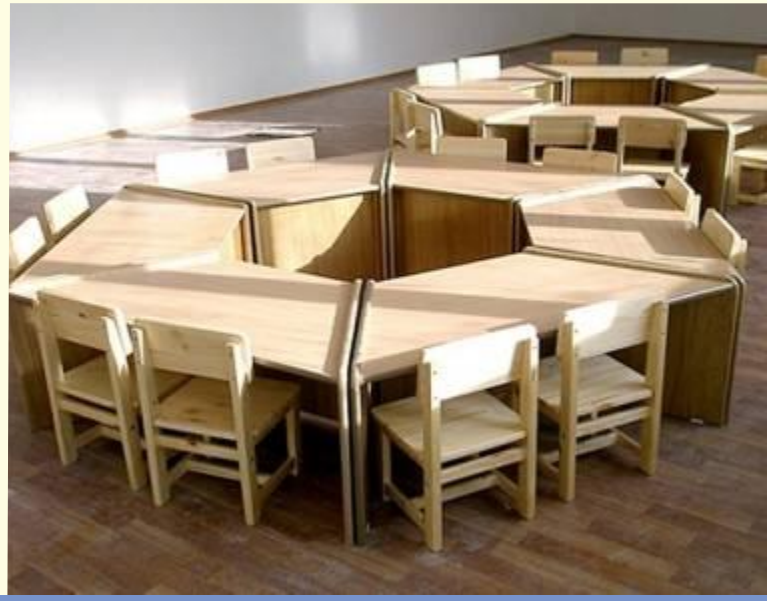

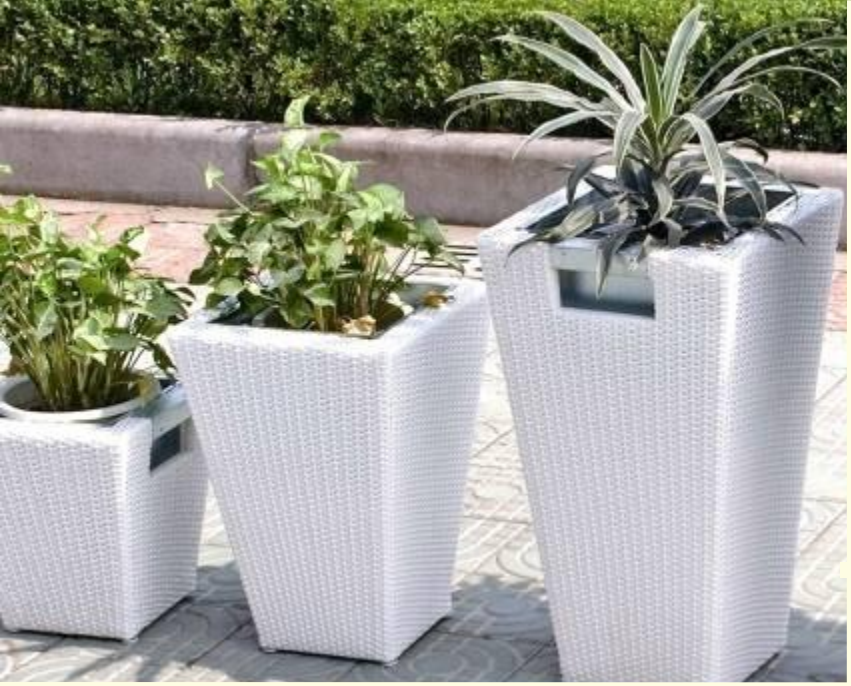

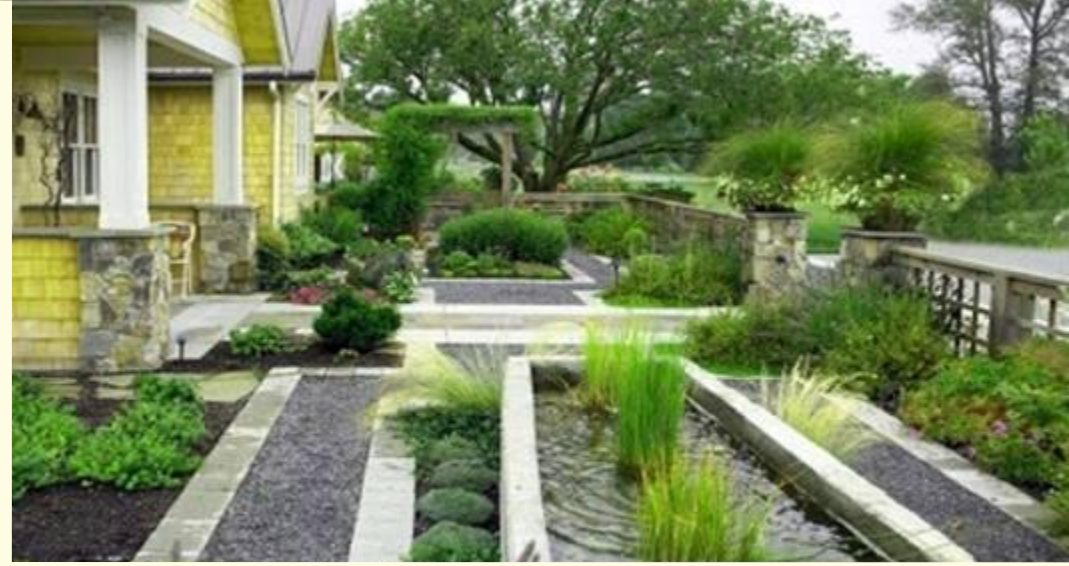

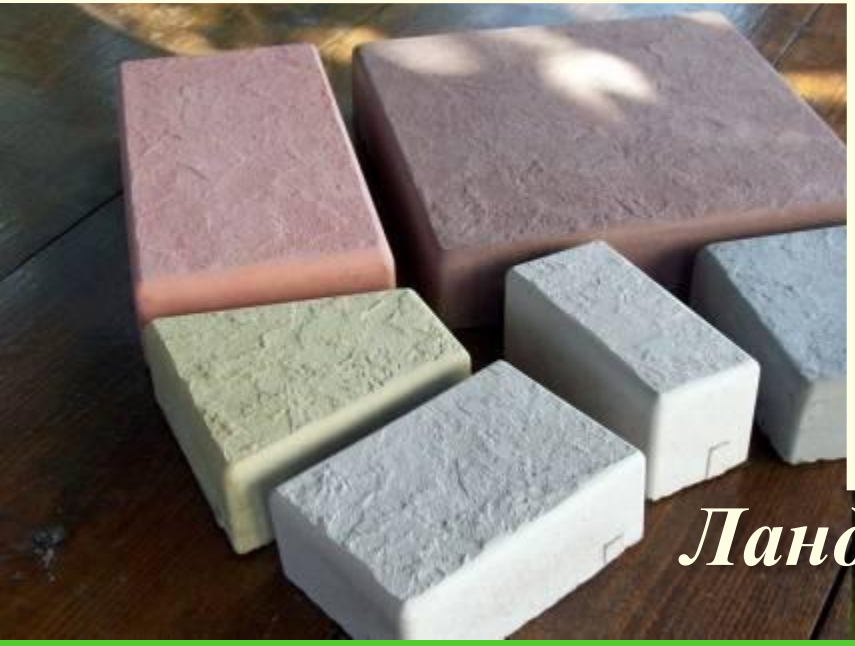

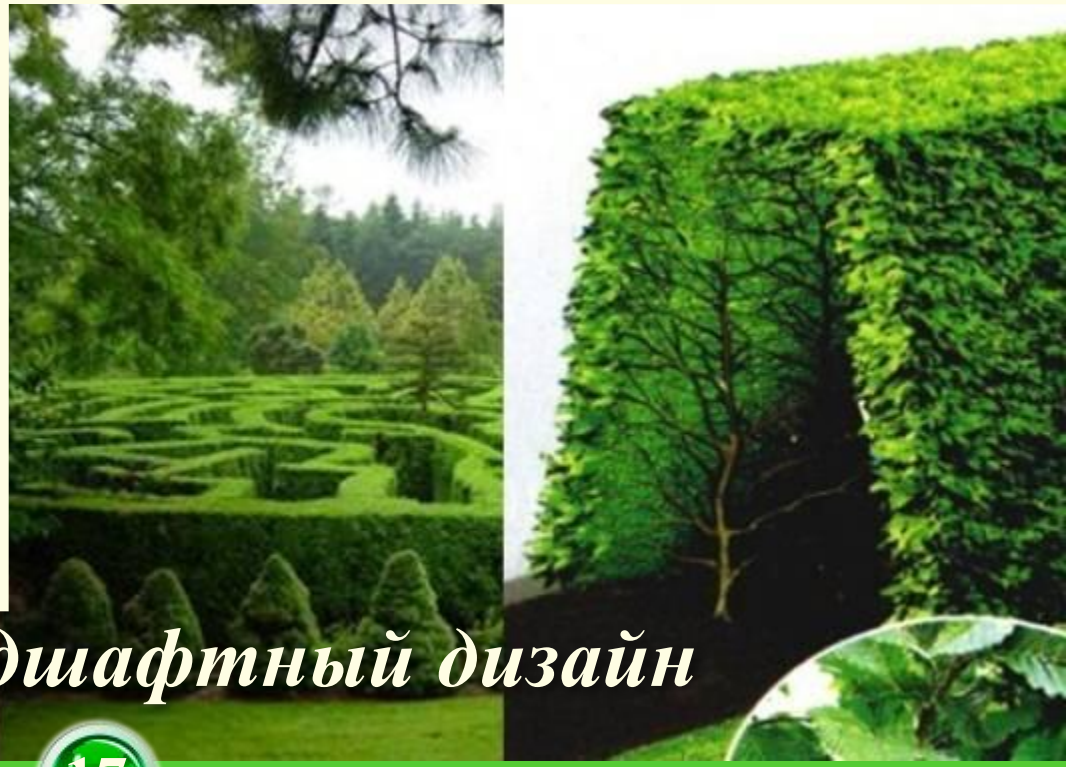

Ландшафтный дизайн

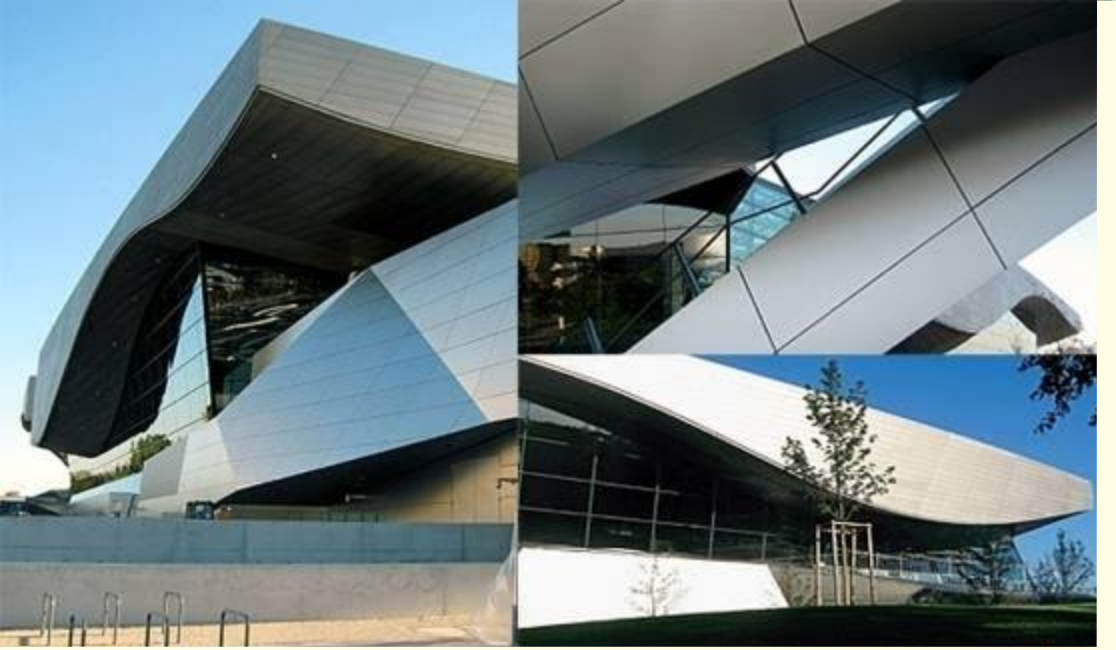

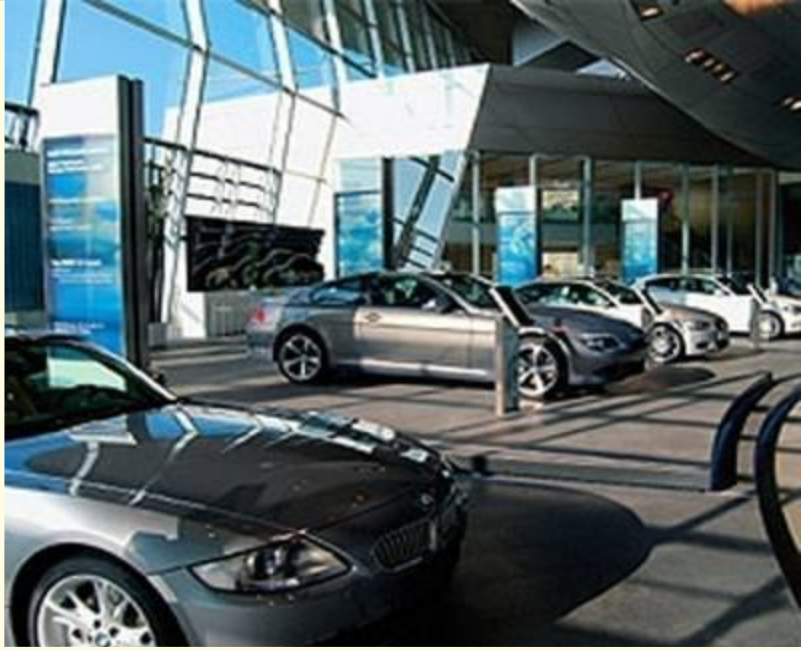

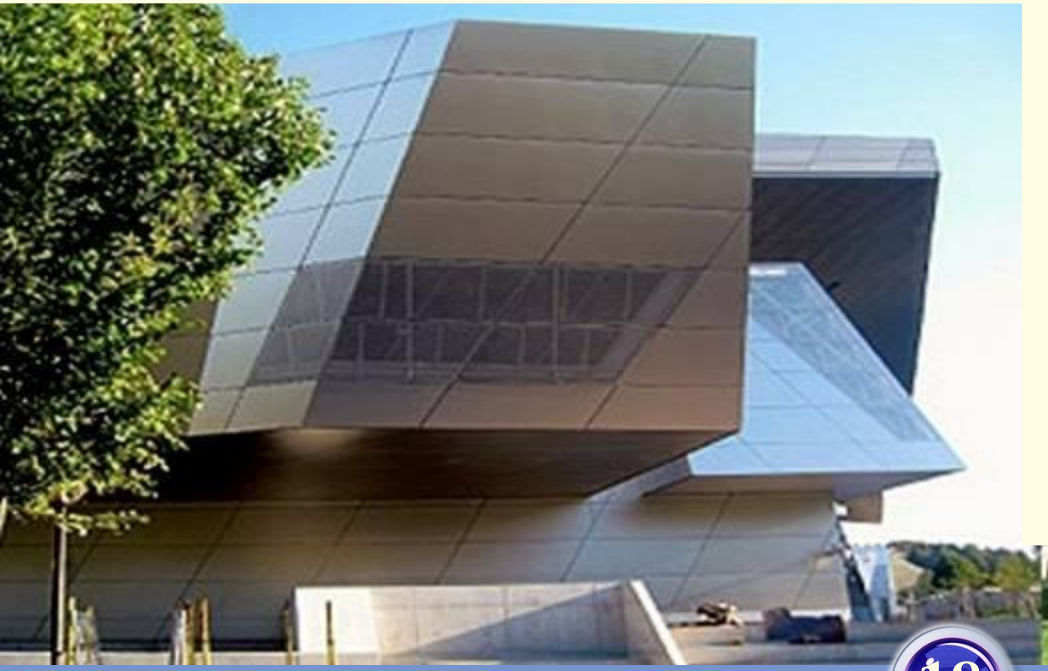

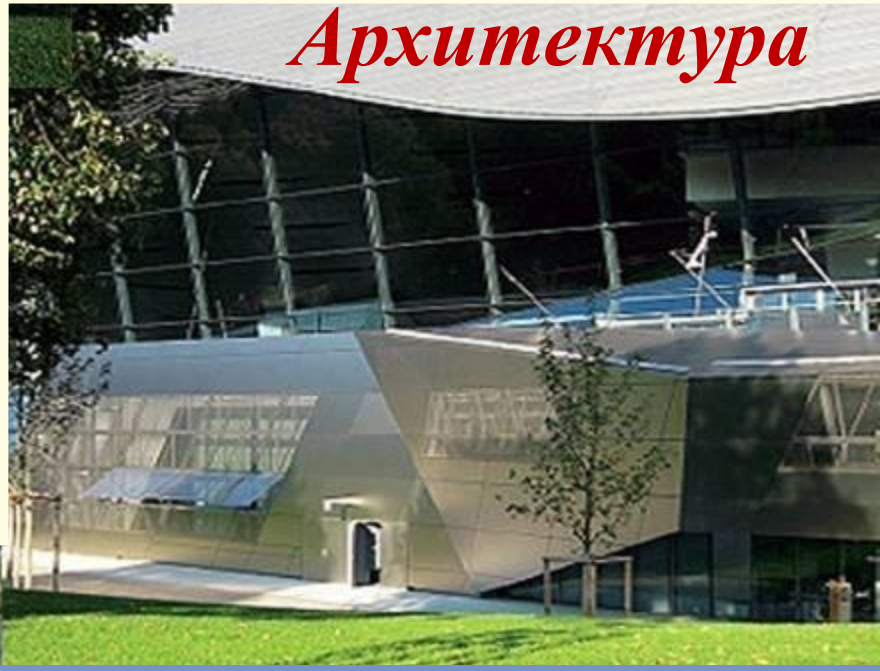

Архитектура

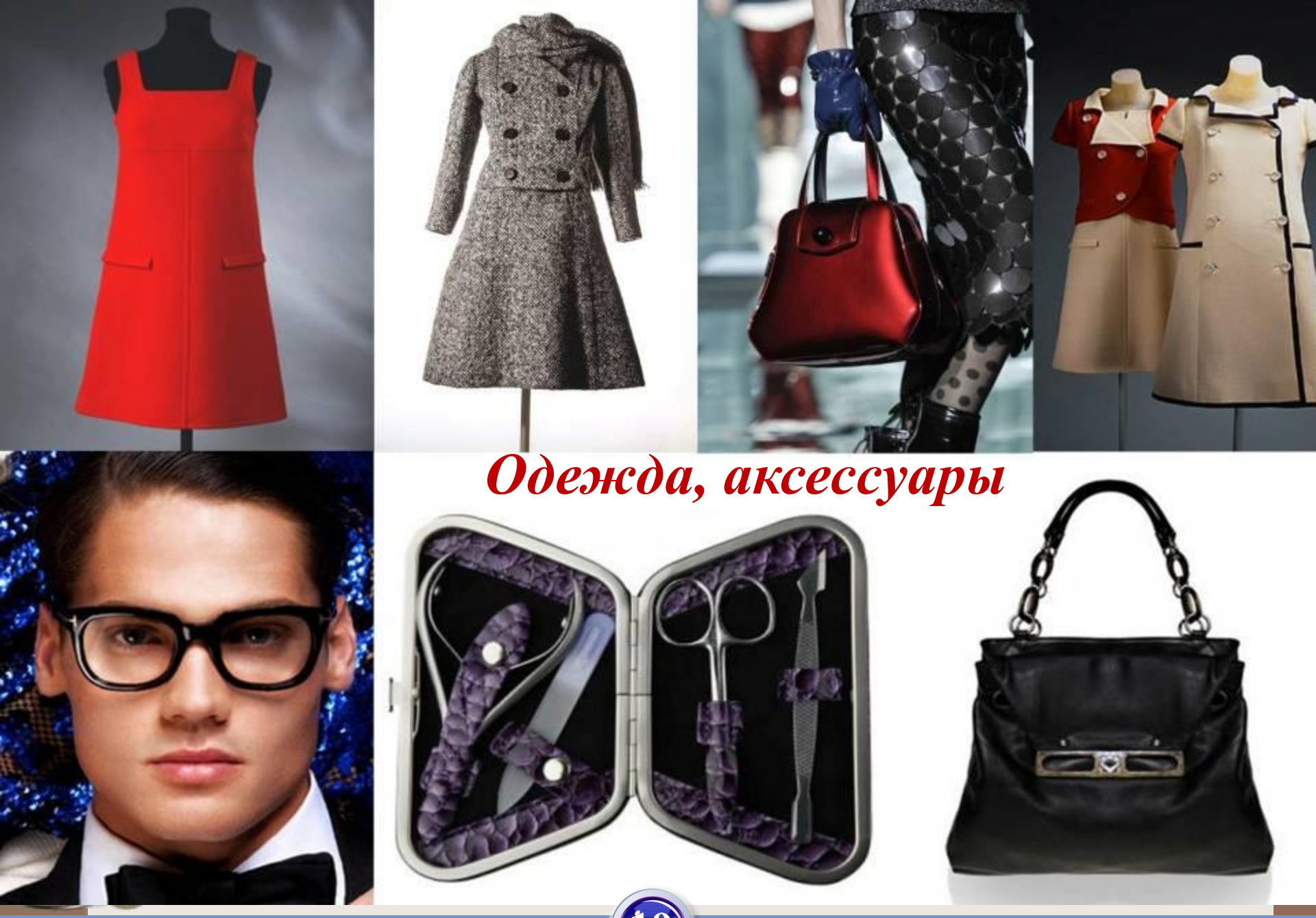

Одежда, аксессуары

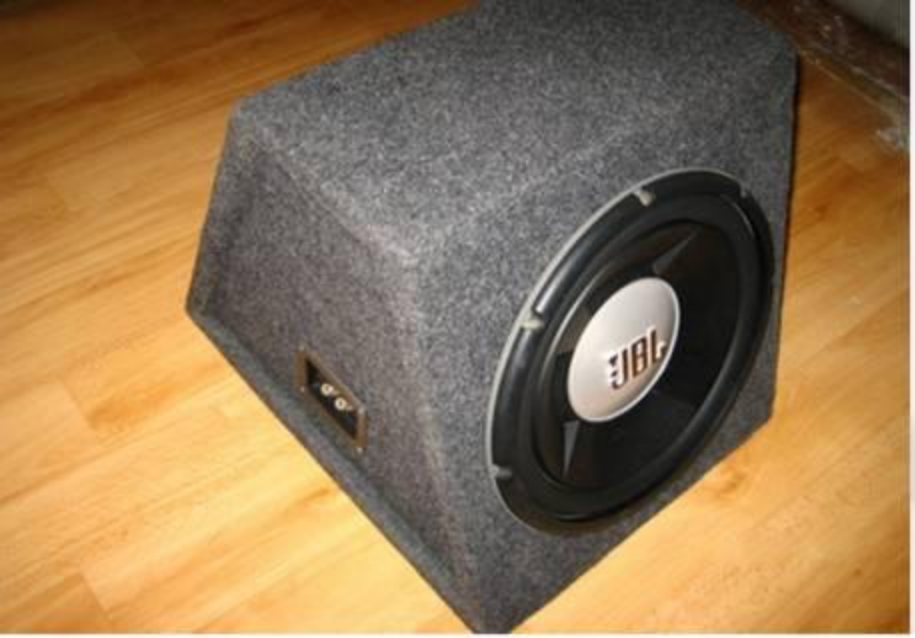

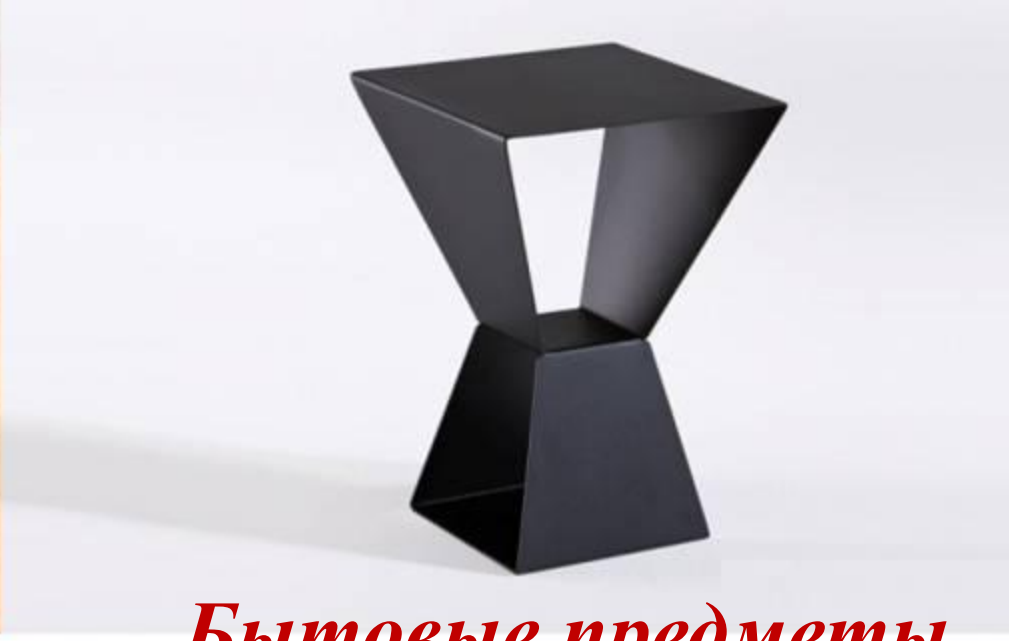

Бытовые предметы

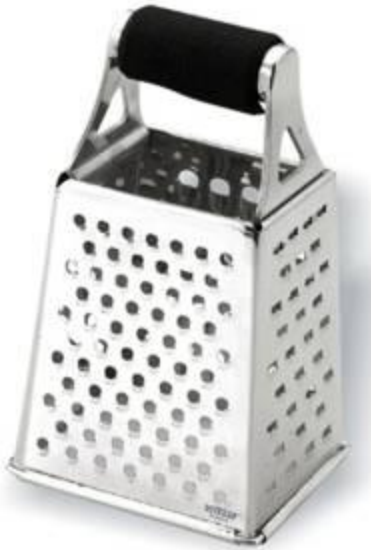

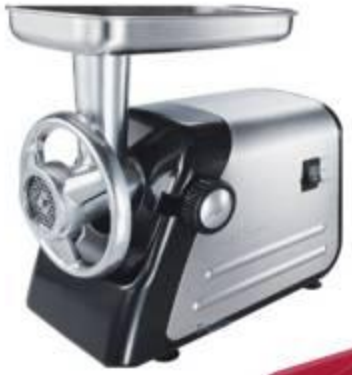

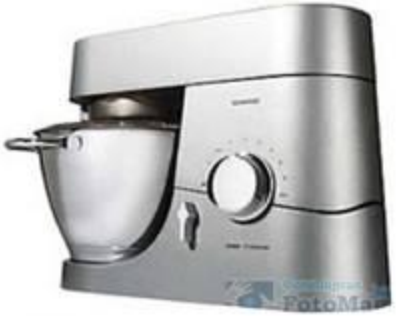

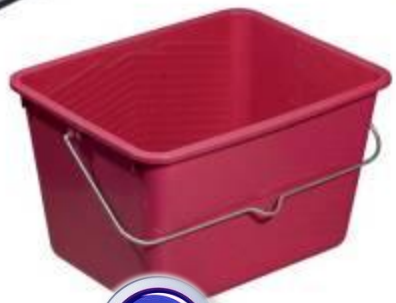

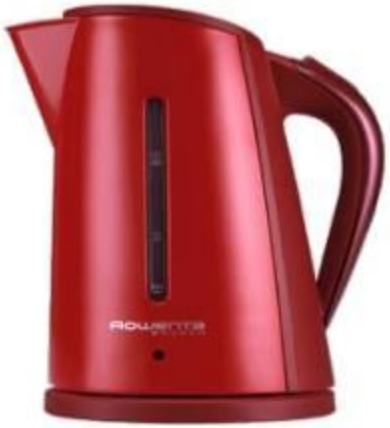

«Йога для глаз»

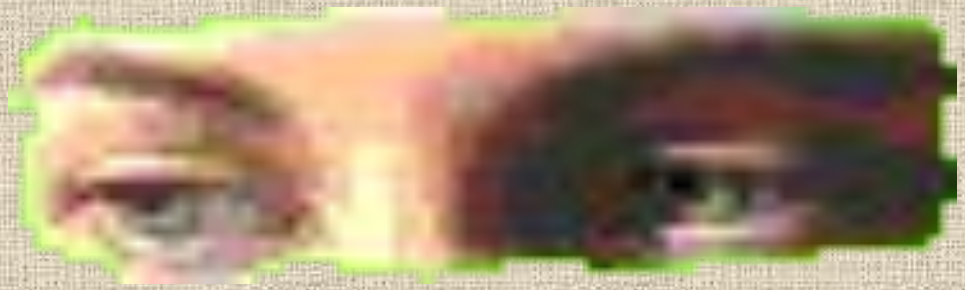

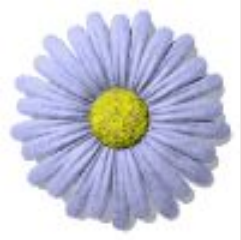

Поморгаем…

Берегите глаза!

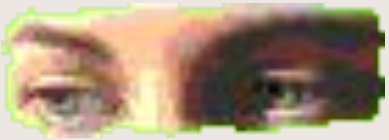

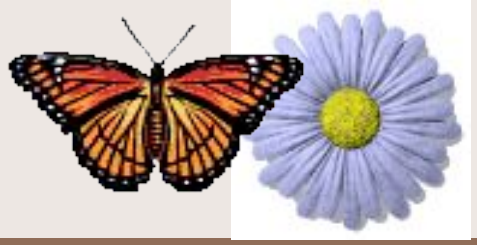

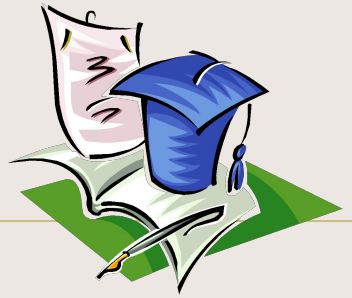

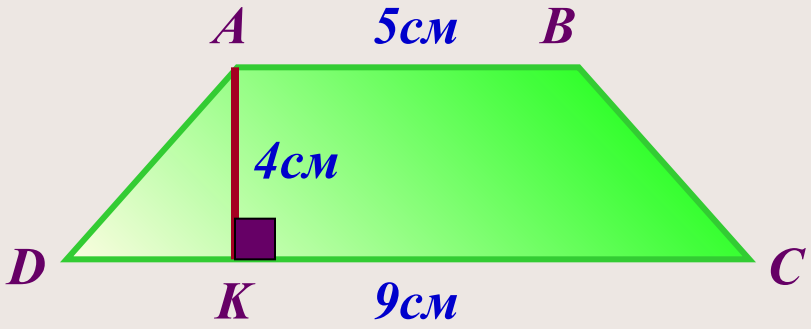

Найдите площадь трапеции ABCD

Вычислить площадь трапеции

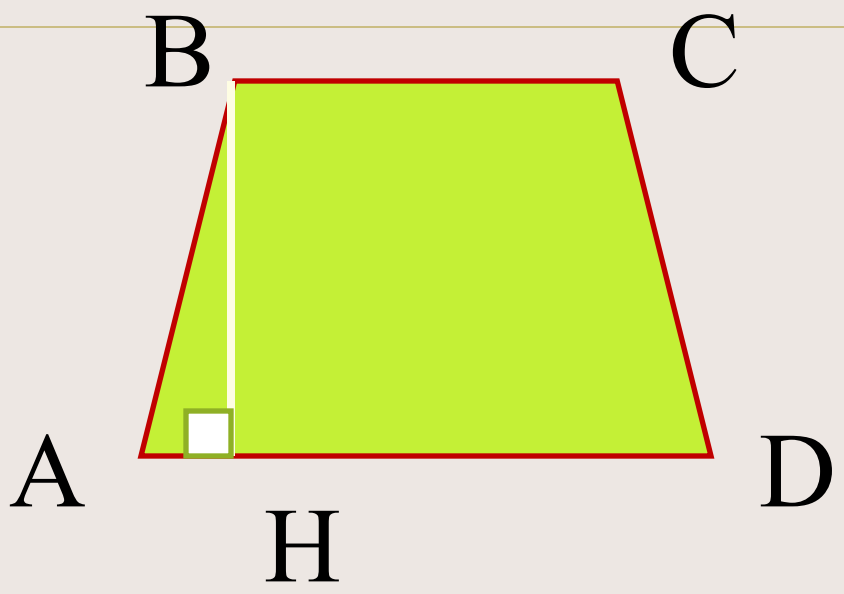

Если $a = 5$ *см*, $b = 7$ *см*, $h = 10$ *см*.

Вычислить высоту трапеции:

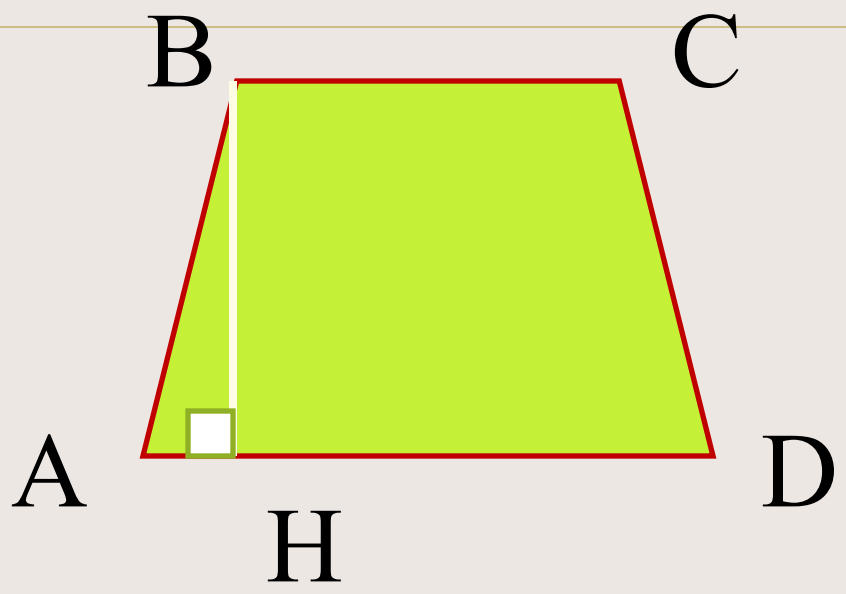

Если $a = 5$ *см*, $b = 7$ *см*, $S = 60$ *см*^{2}.