По волнам изученного

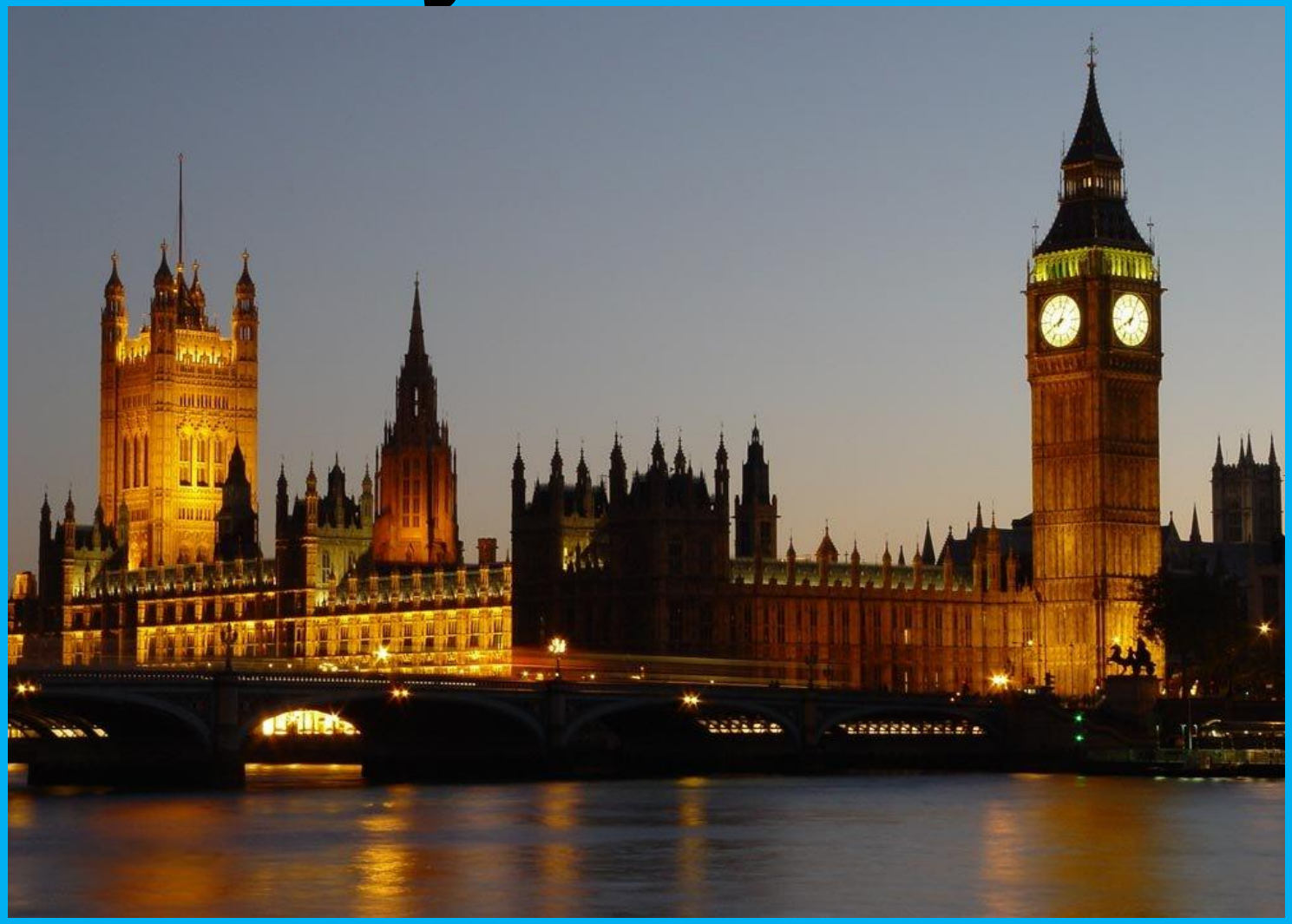

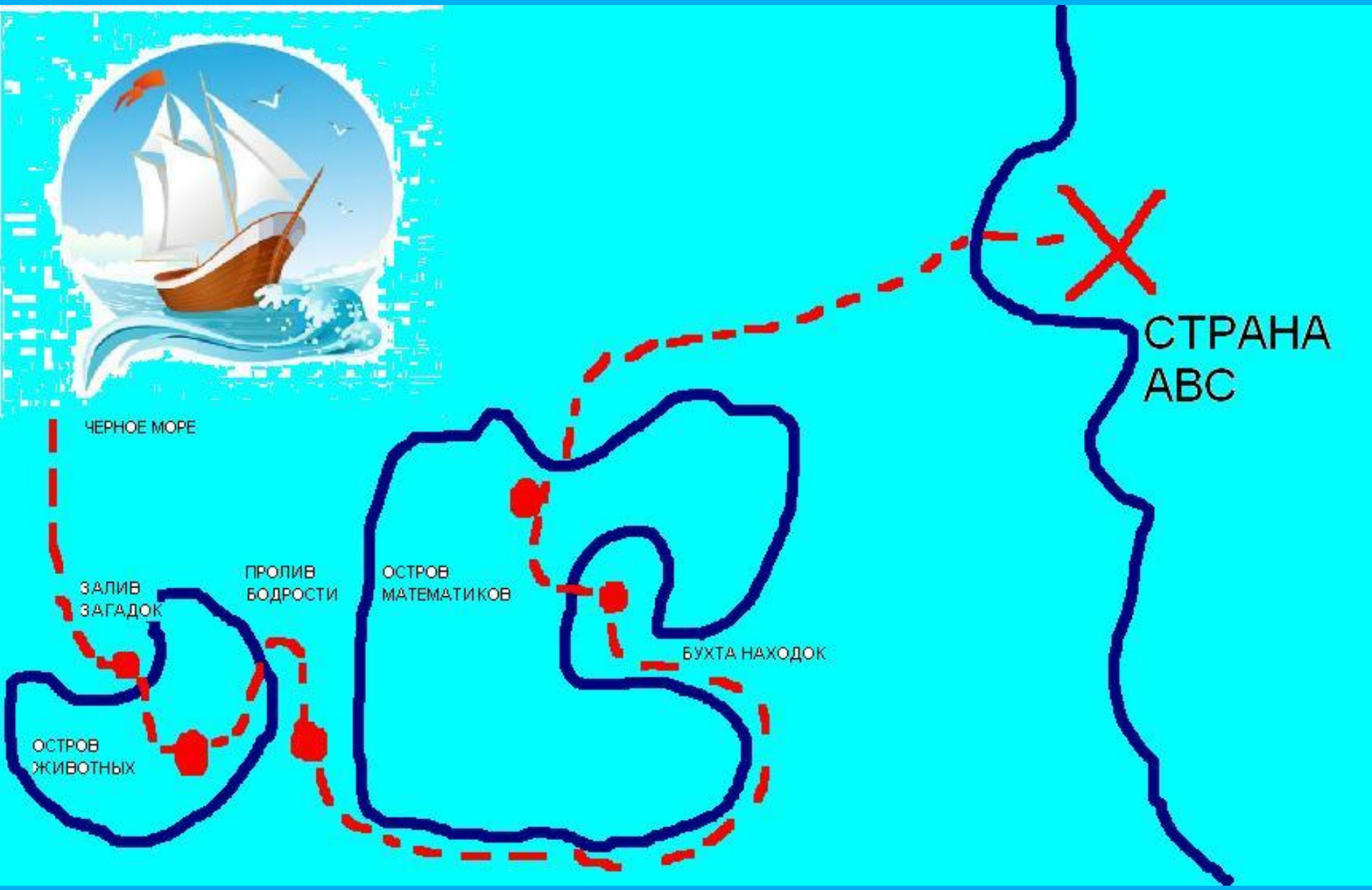
ЧЕРНОЕ МОРЕ
СТРАНА
АВС
ЗАЛИВ
ЗАГАДОК
ПРОЛИВ
БОДРОСТИ
ОСТРОВ
МАТЕМАТИКОВ
БУХТА НАХОДОК
ОСТРОВ
ЖИВОТНЫХ

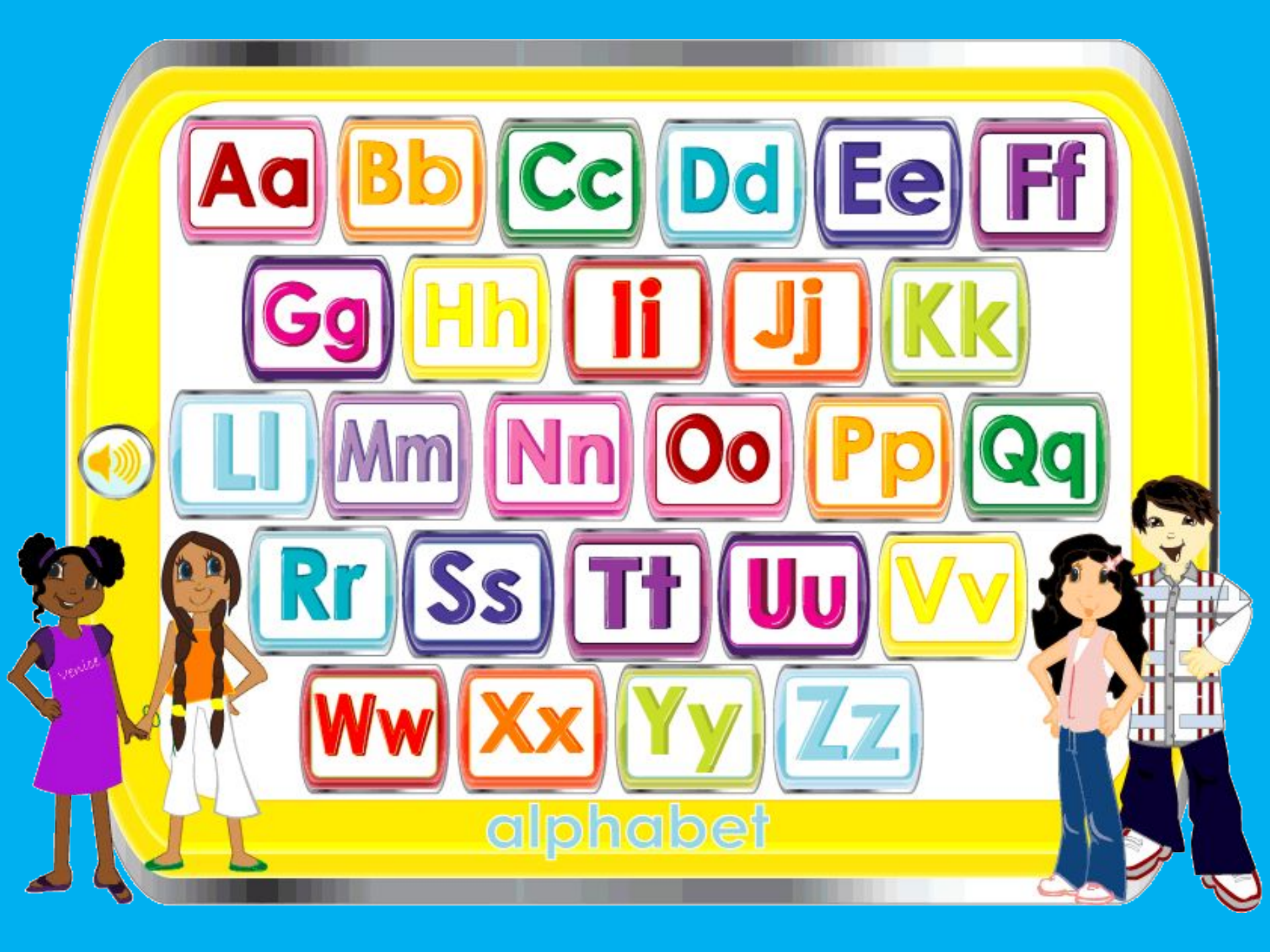
Aa Bb Cc Dd Ee Ff
Gg Hh Ii Jj Kk
Ll Mm Nn Oo Pp Qq
Rr Ss Tt Uu Vv
Ww Xx Yy Zz
alphabet

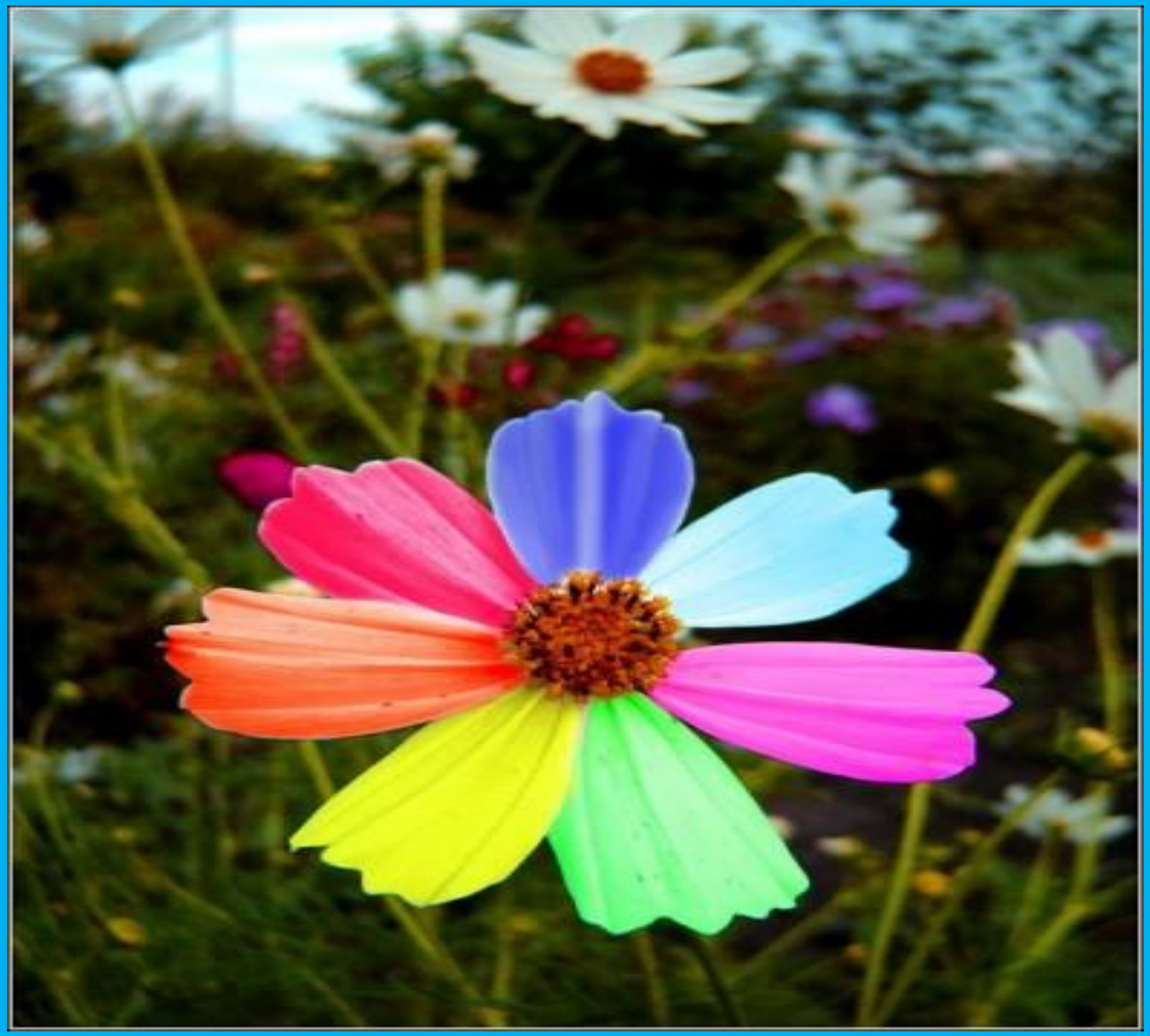

ЗАЛИВ ЗАГАДОК

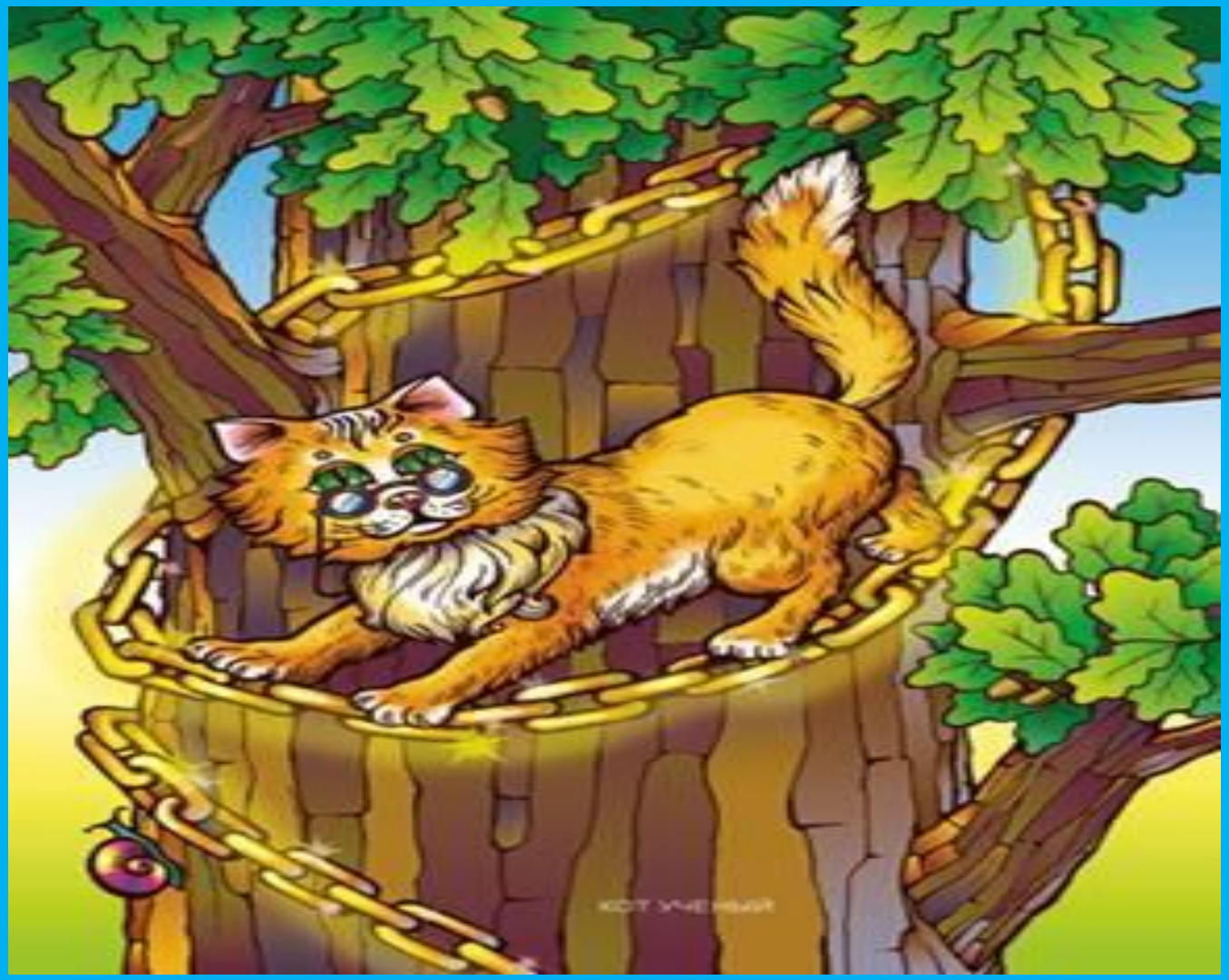

ОСТРОВ ЖИВОТНЫХ

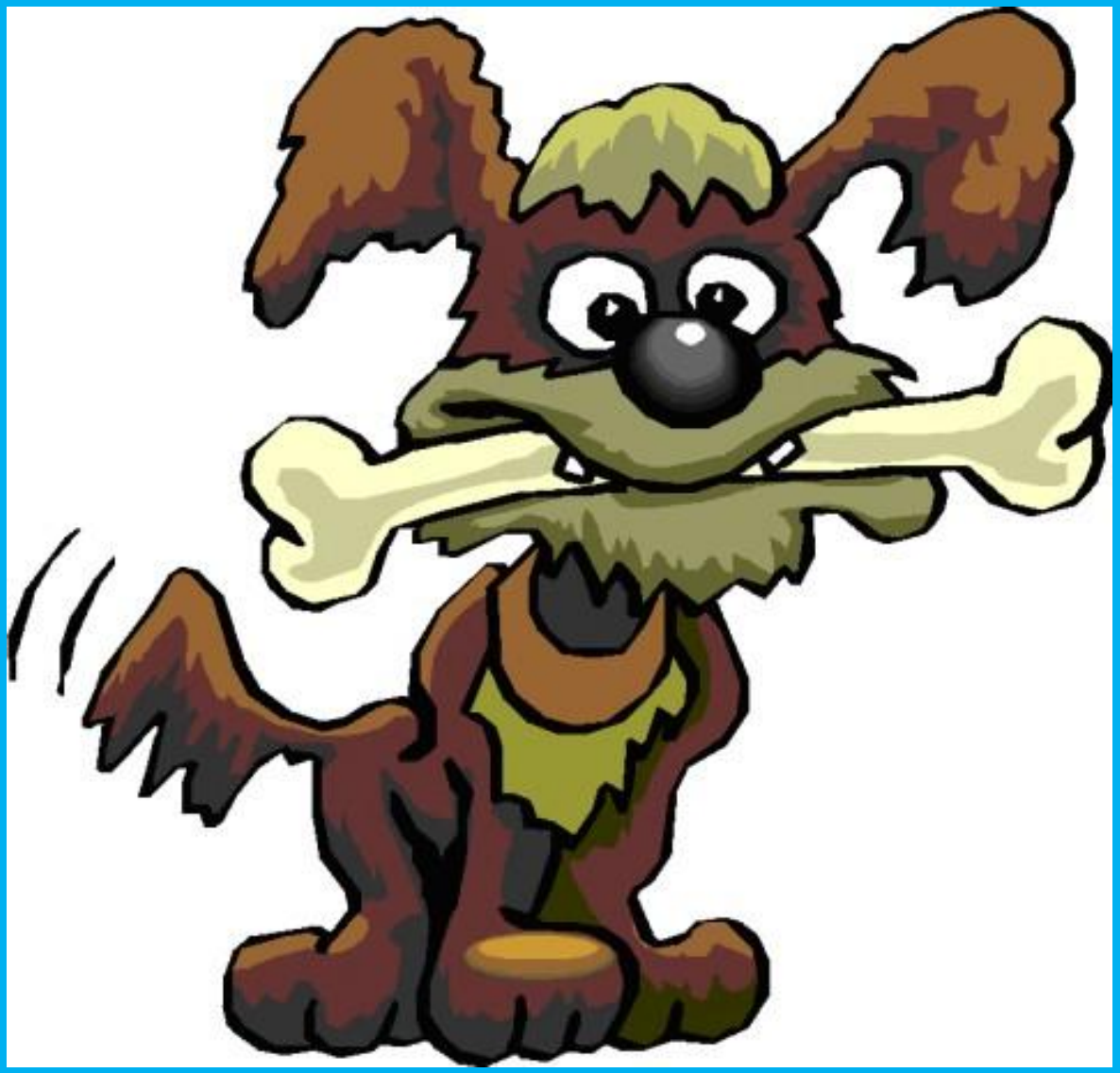

A CAT

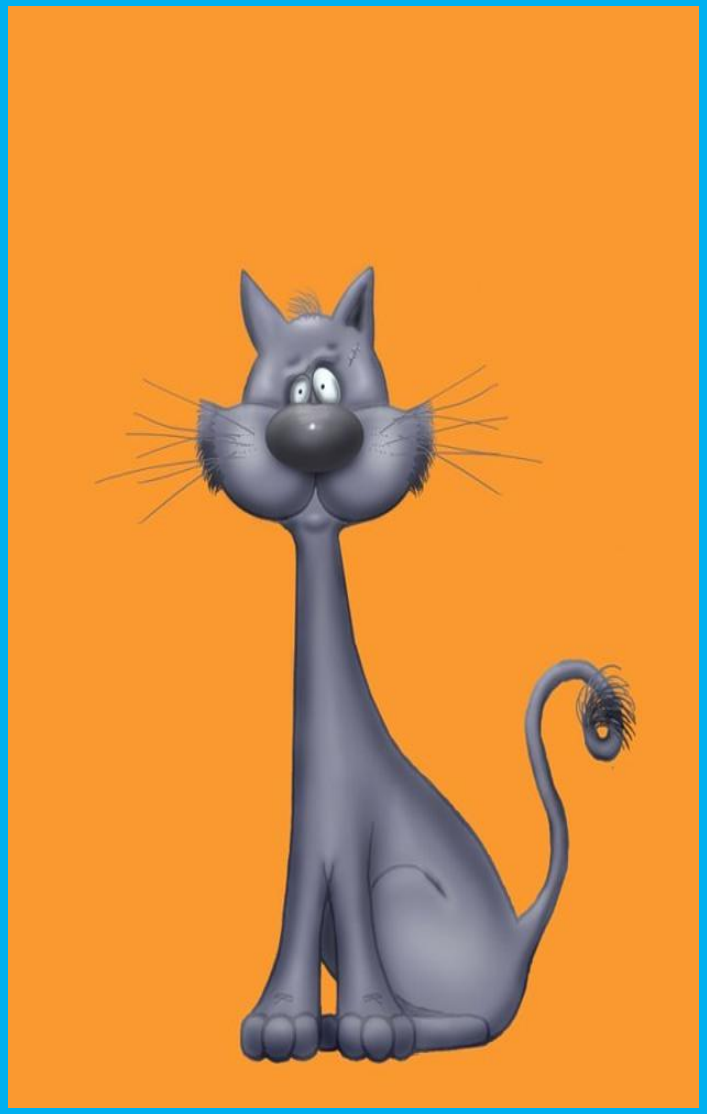

A PARROT

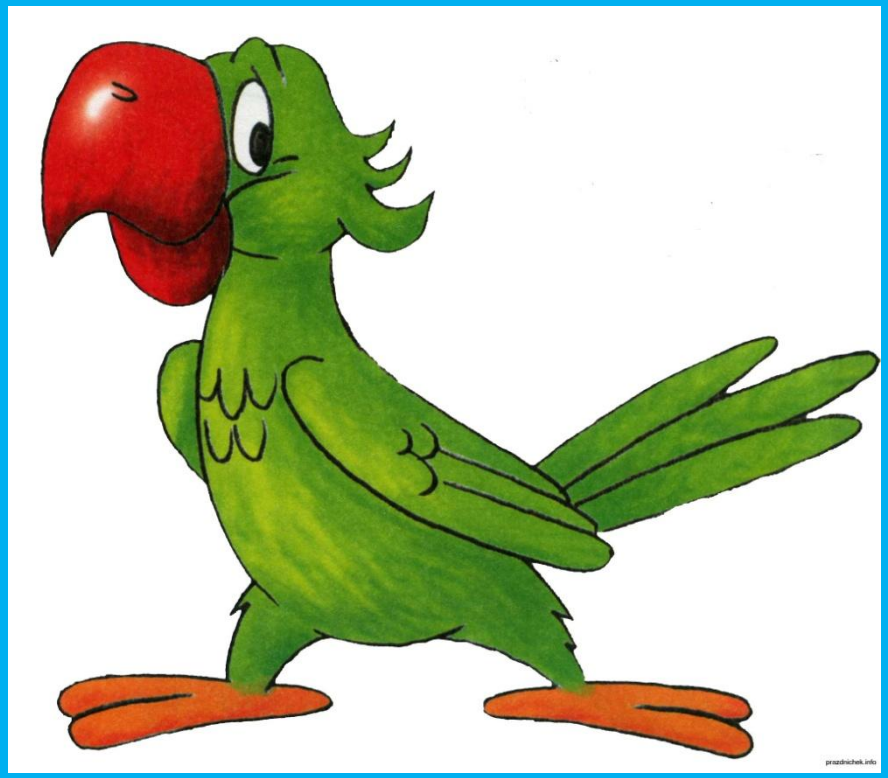

A MONKEY

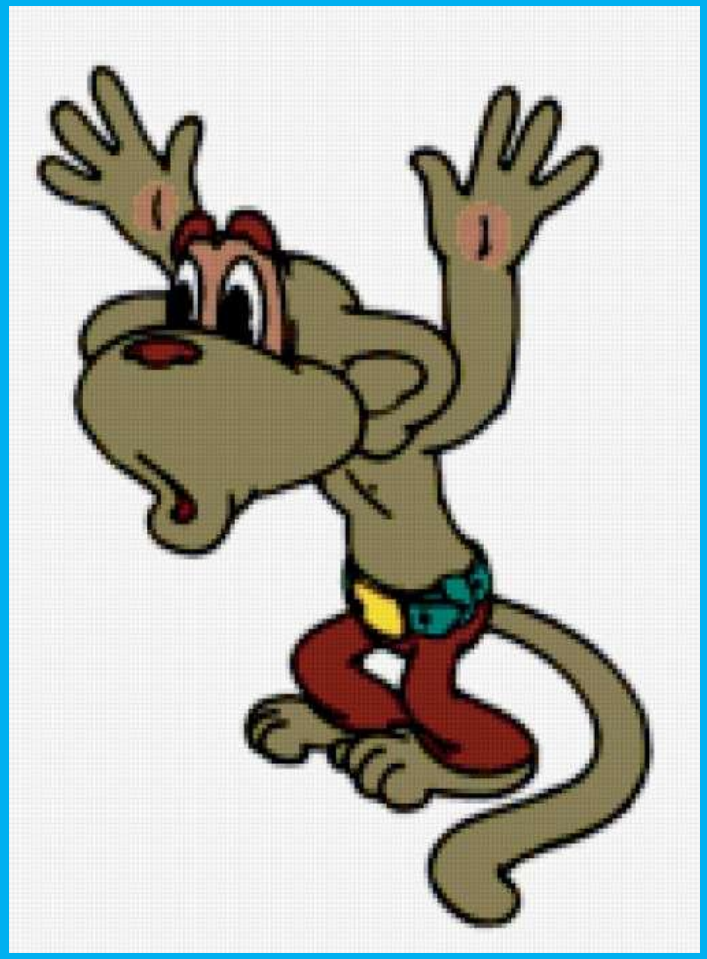

A CROCODILE

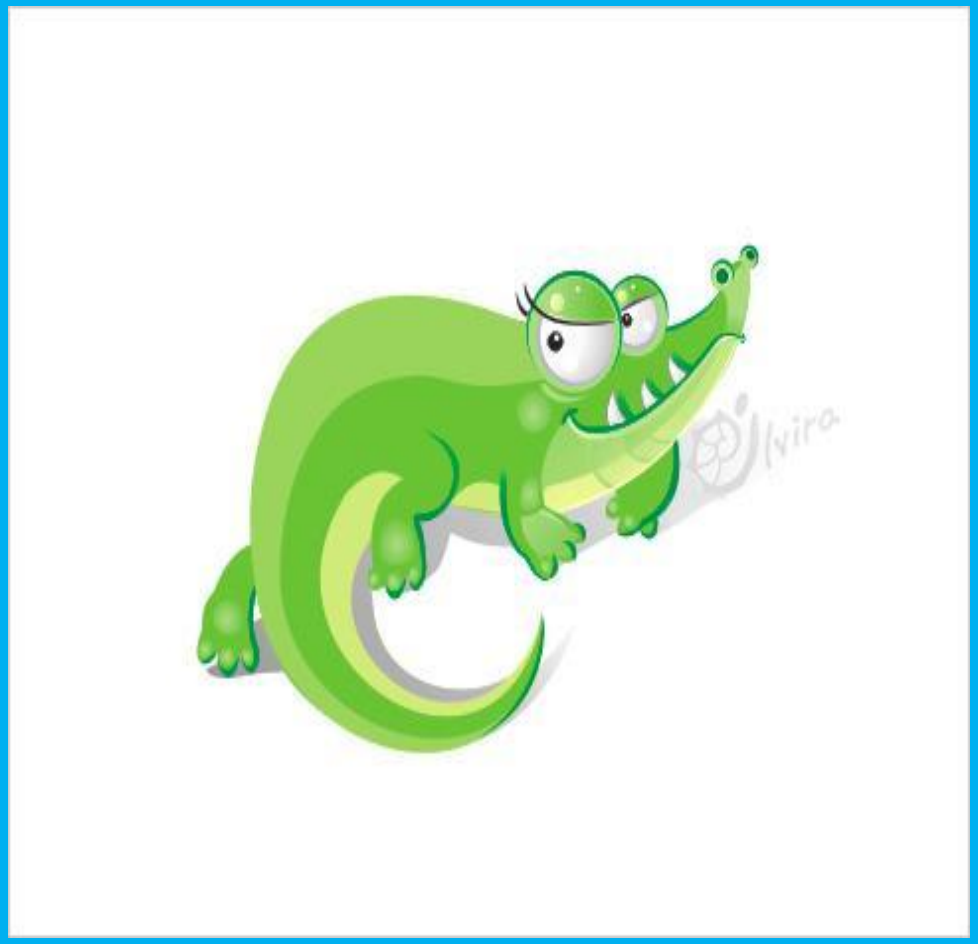

A **TIGER**

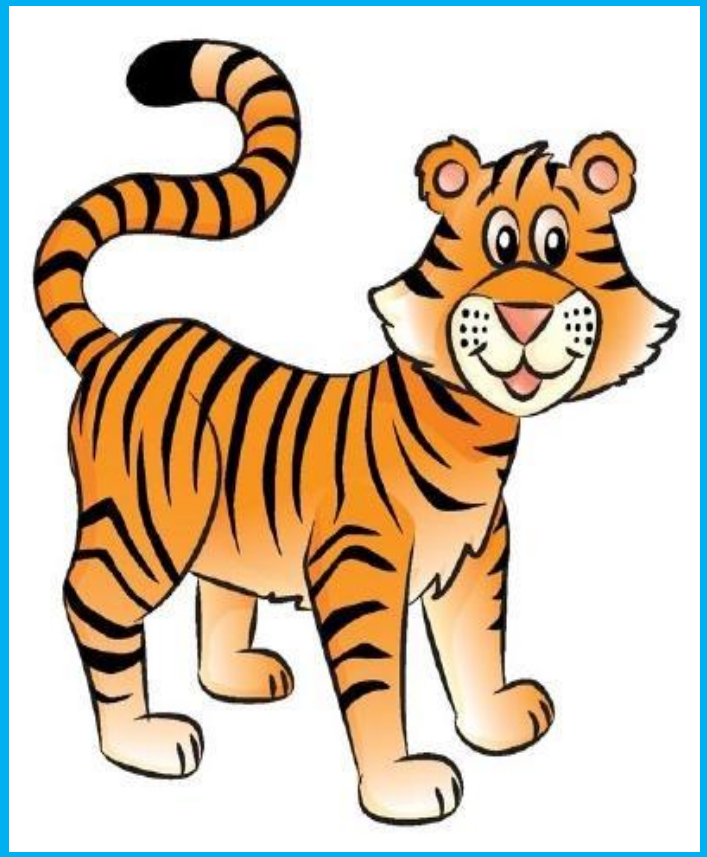

A LION

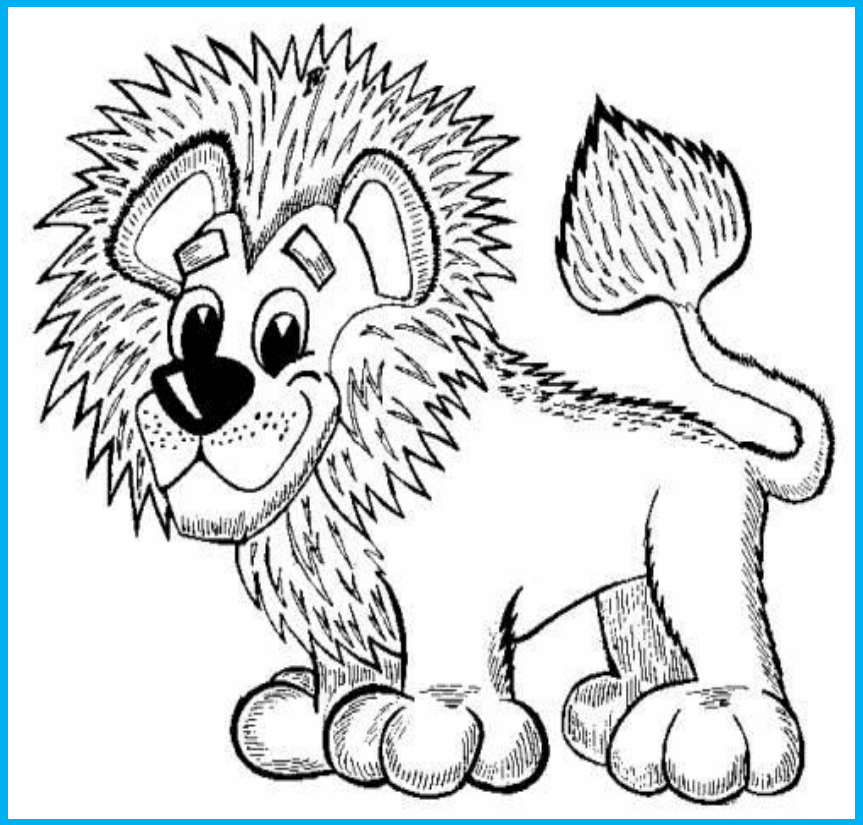

A FOX

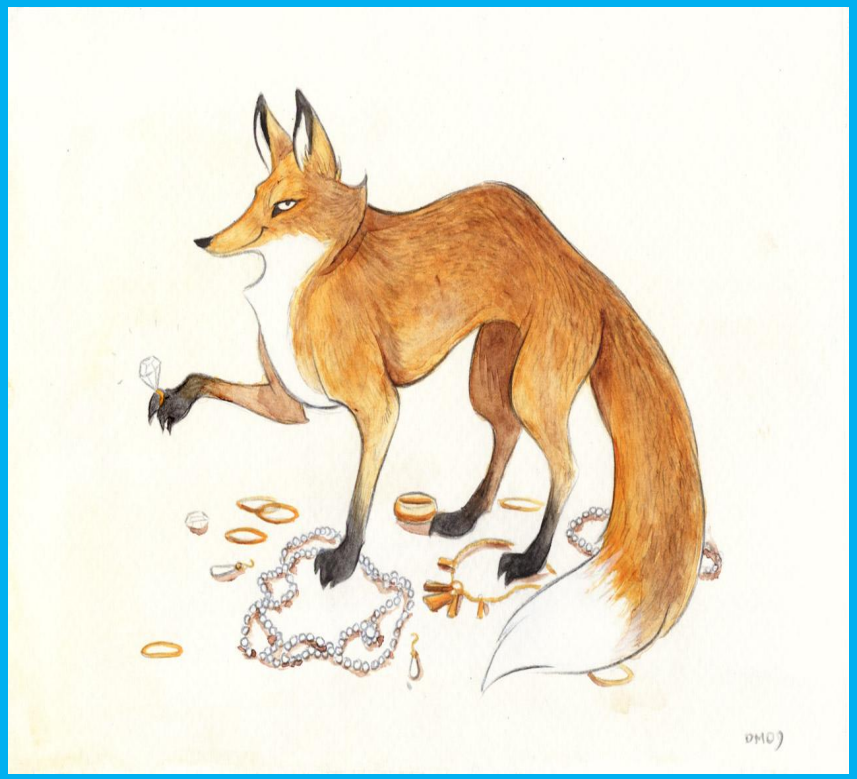

AN ELEPHANT

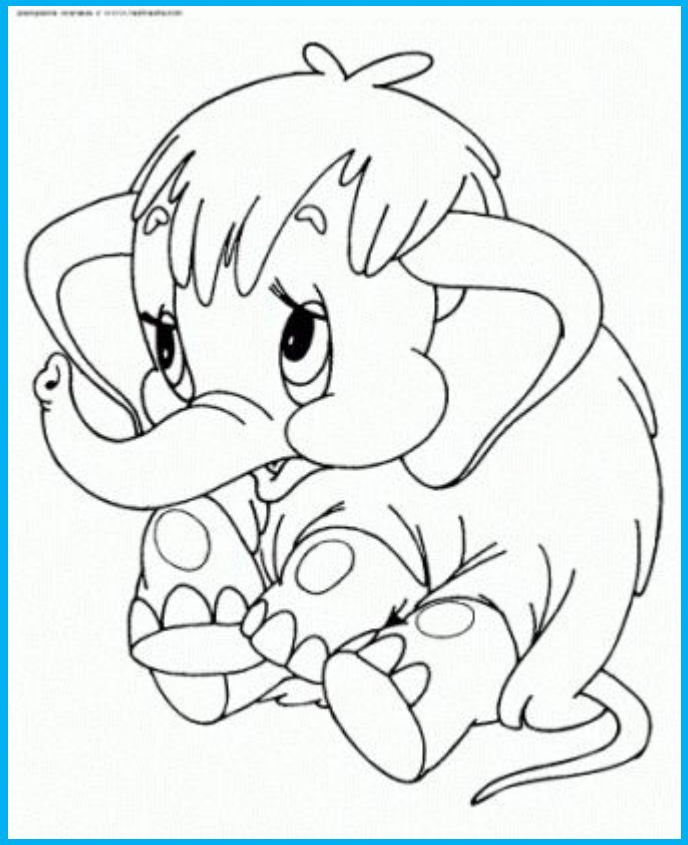

ПРОЛИВ БОДРОСТИ

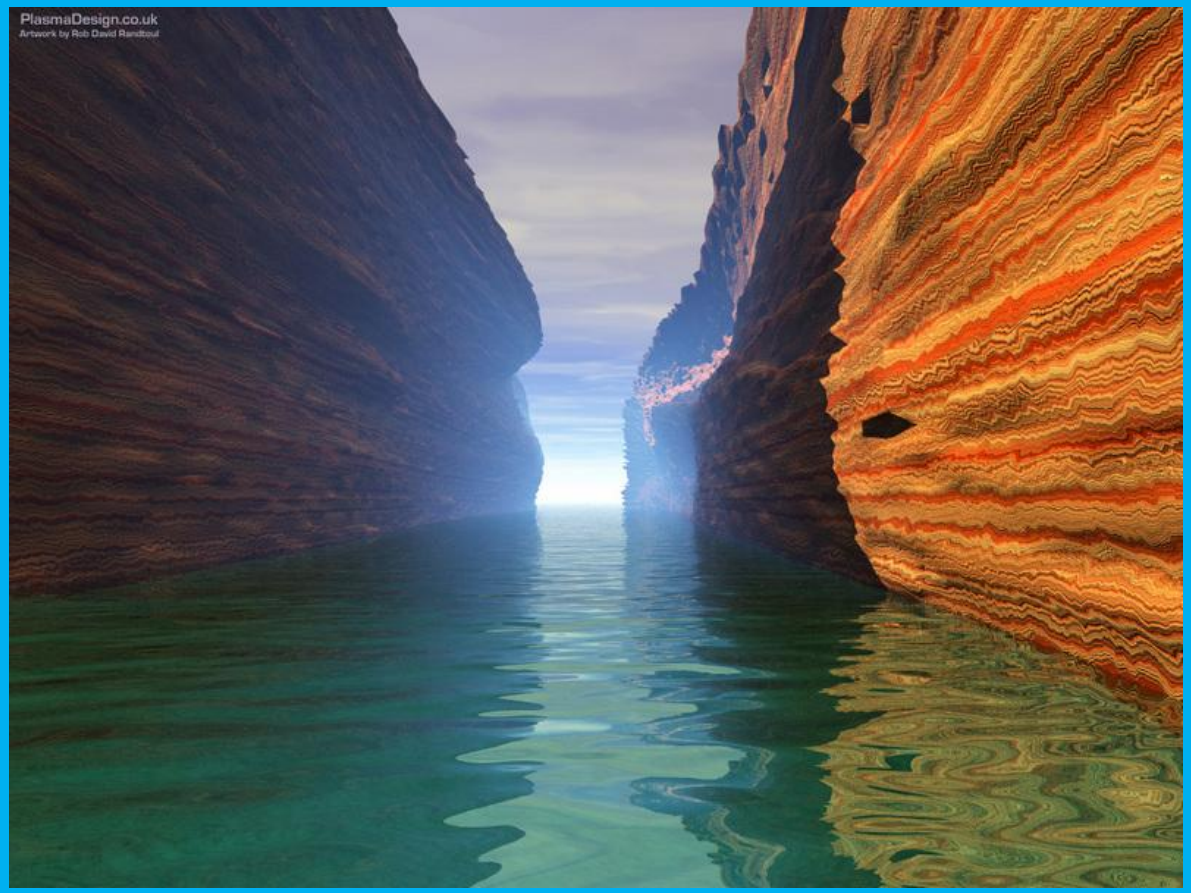

БУХТА НАХОДОК

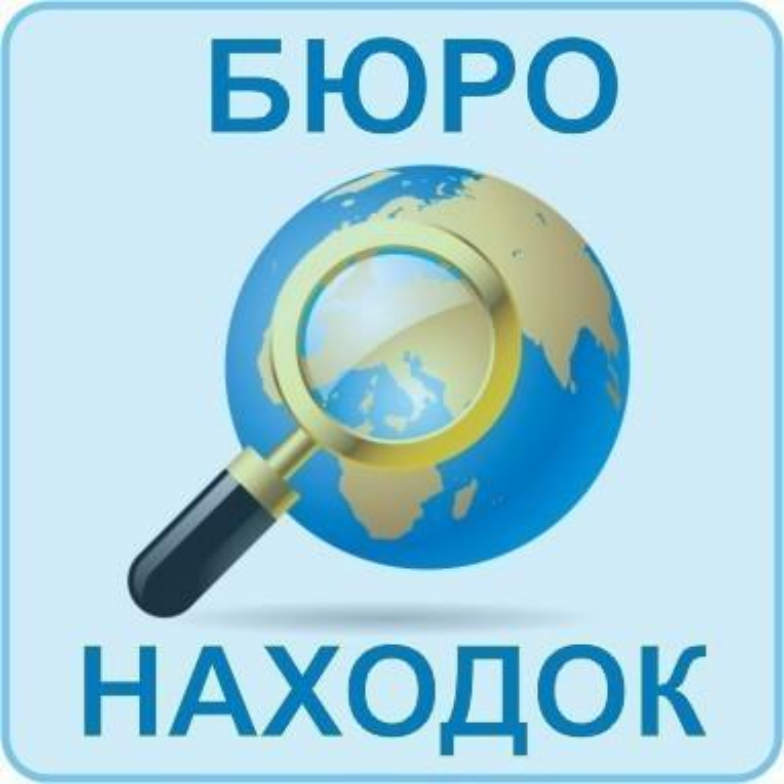

A G N B F I H C D E J

ОСТРОВ МАТЕМАТИКОВ

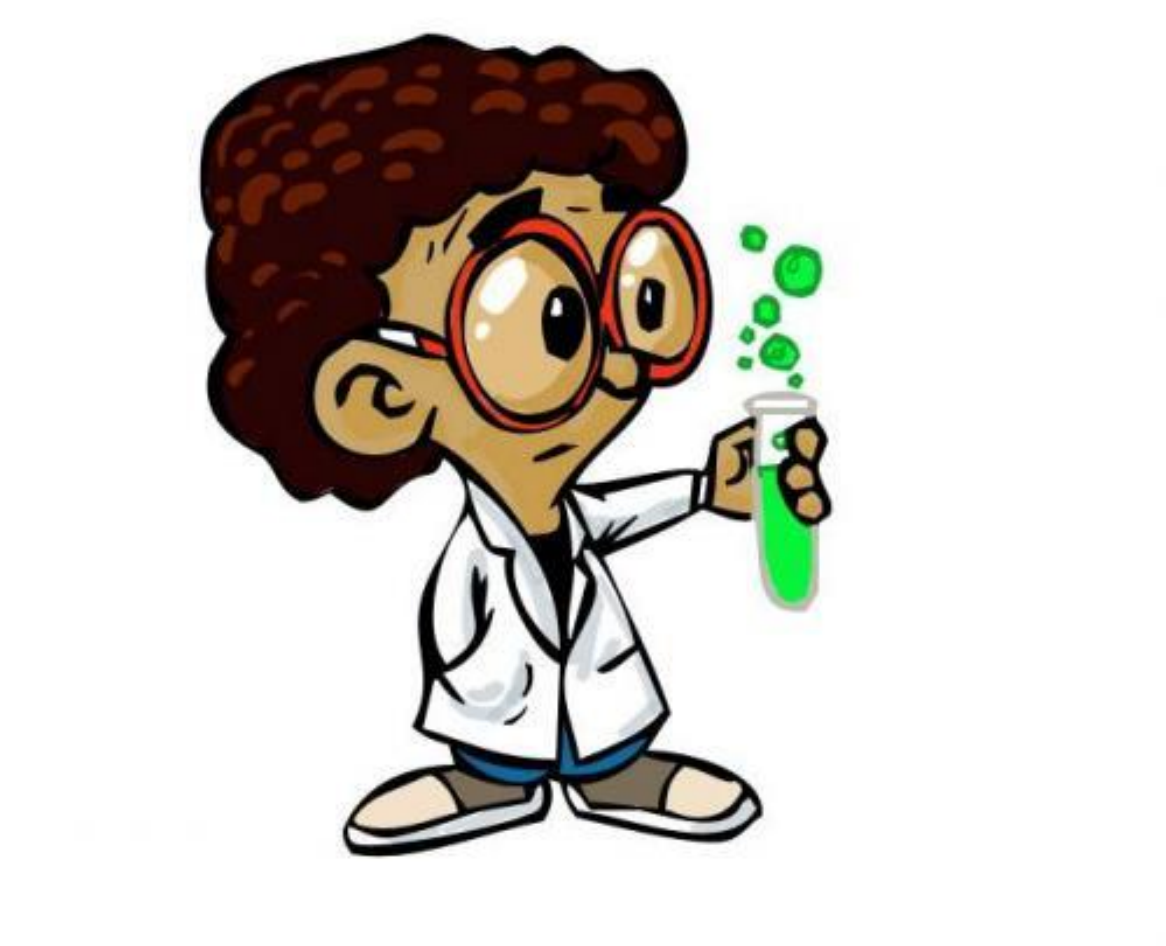

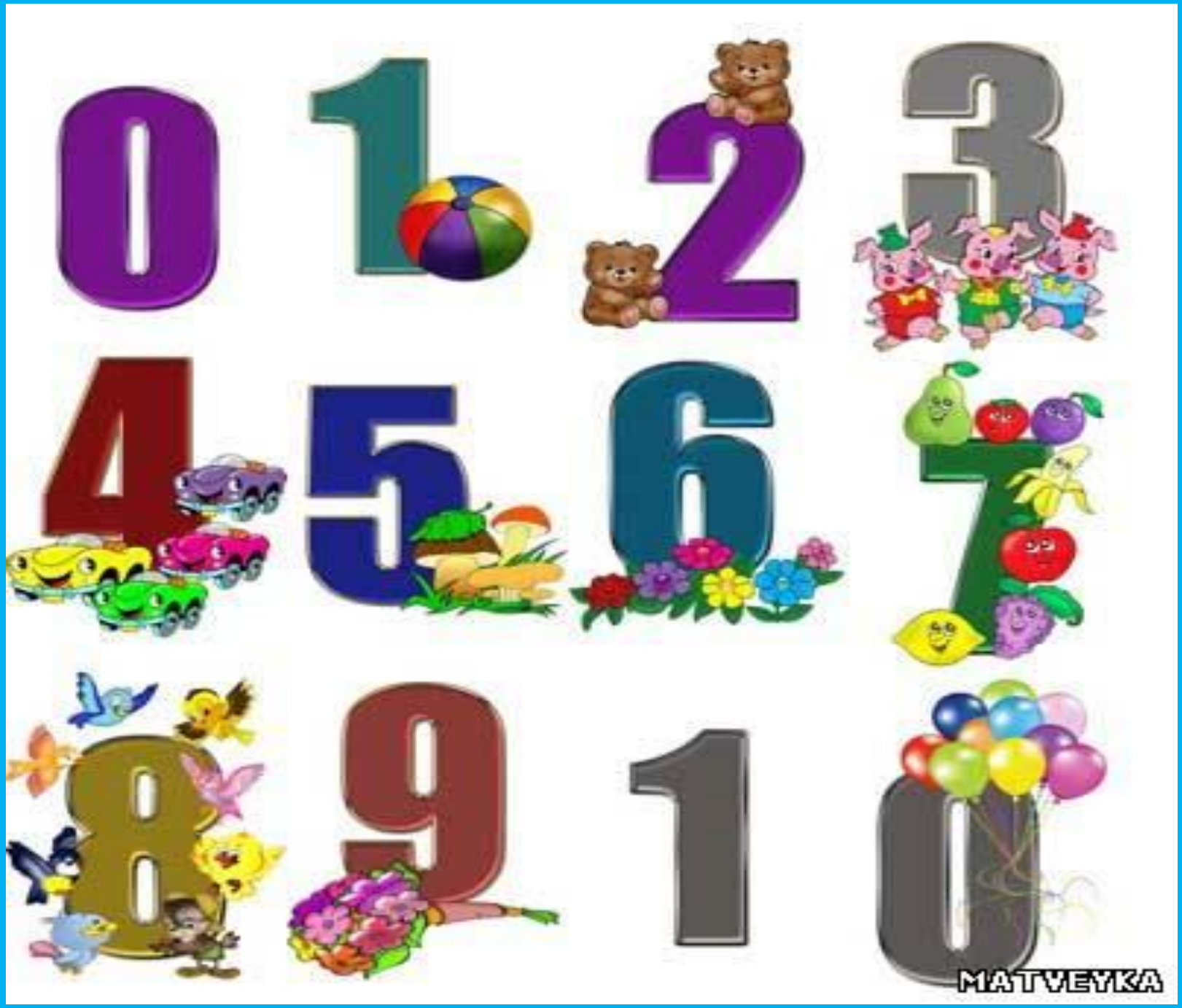
0
1
2
3
4
5
6
7
8
9
1
0
MATVEYKA

How much is

- **4+6=**
- **10-7=**
- **6-3=**
- **9-8=**
- **5+2=**

- **1+1=**
- **2+3=**
- **4+4=**
- **5+1=**
- **10-1=**

Good-bye