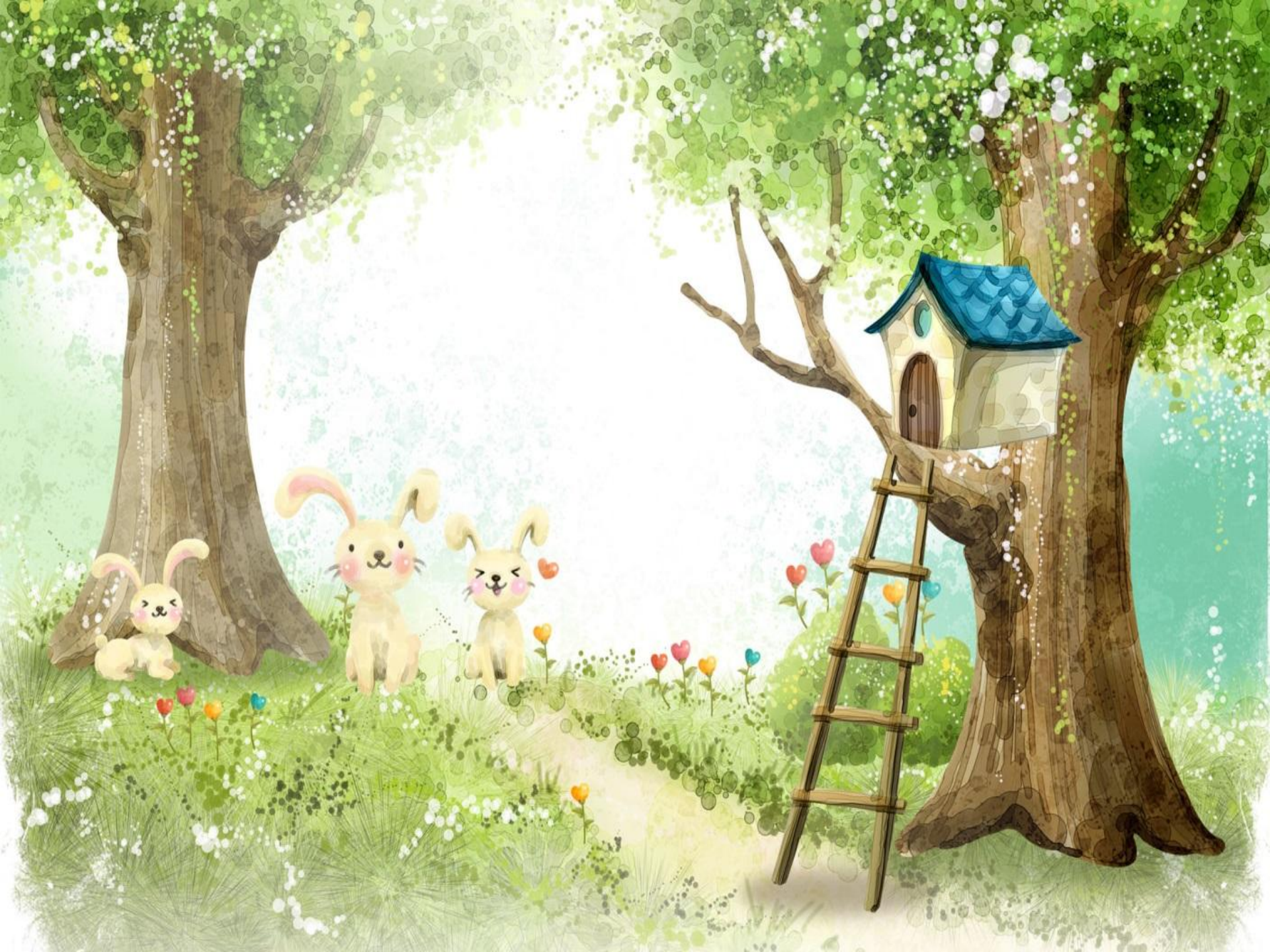

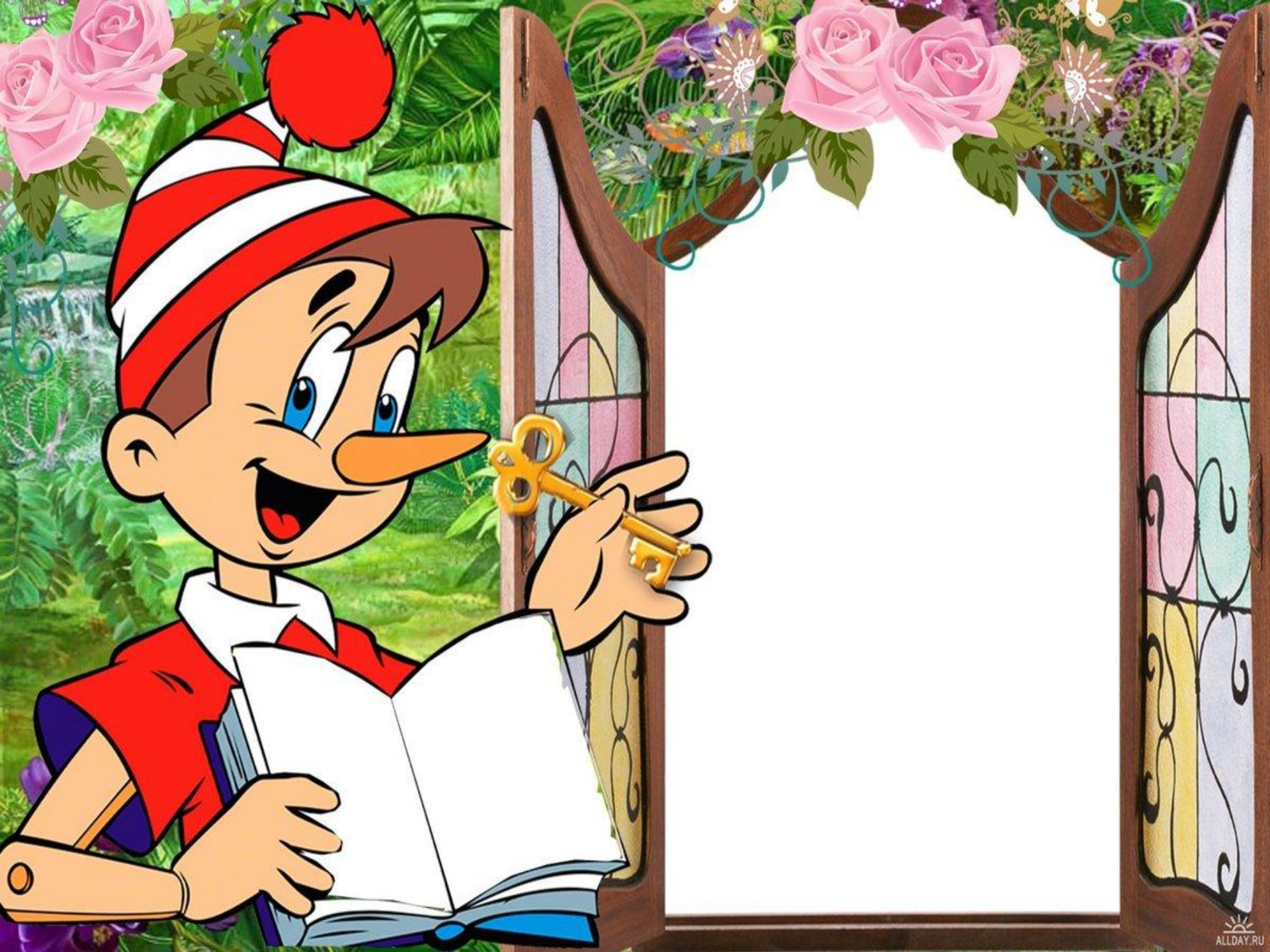
ALLDAY.RU

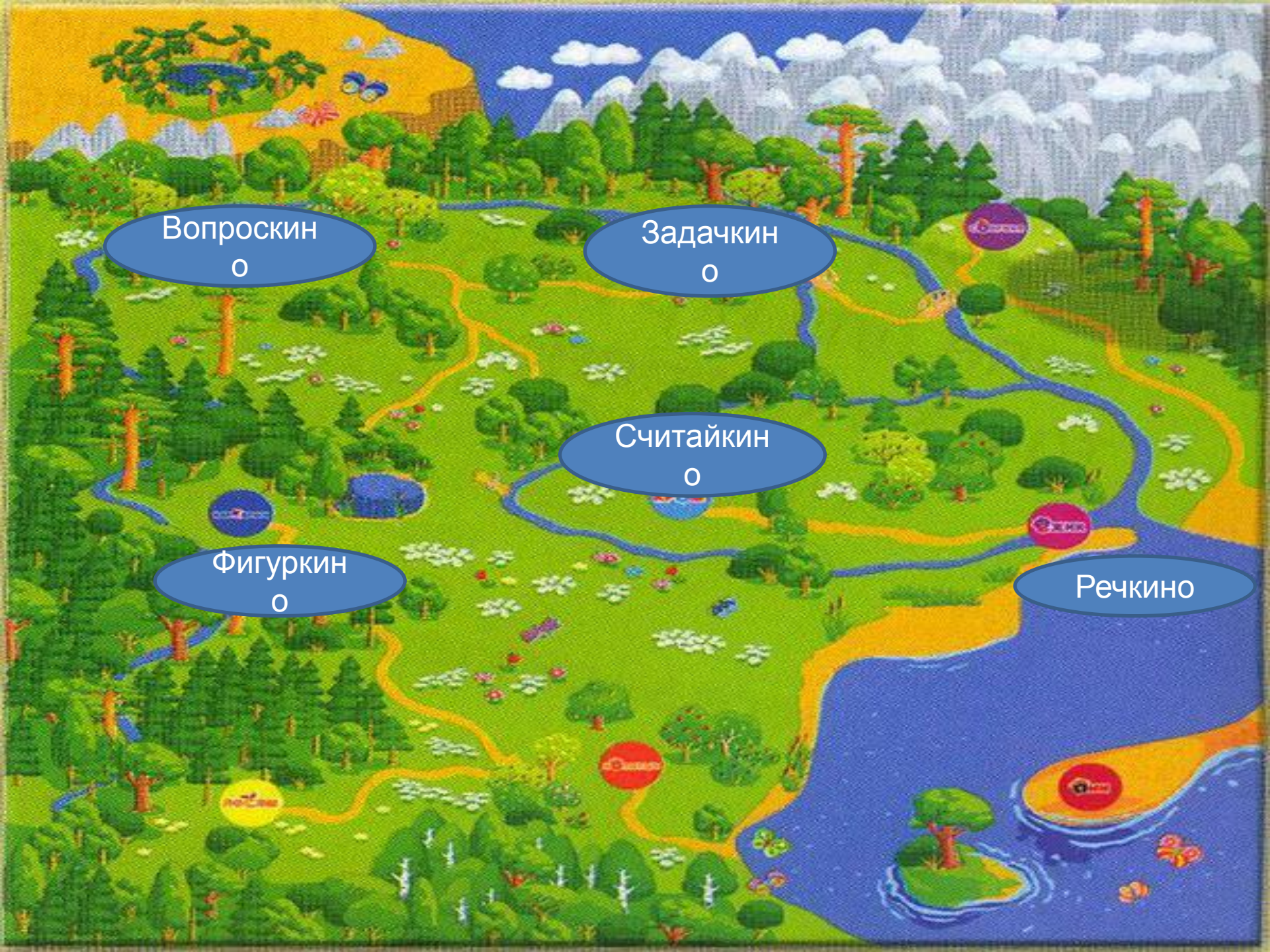
Вопроскино
Задачкино
Считайкино
Фигуркино
Речкино

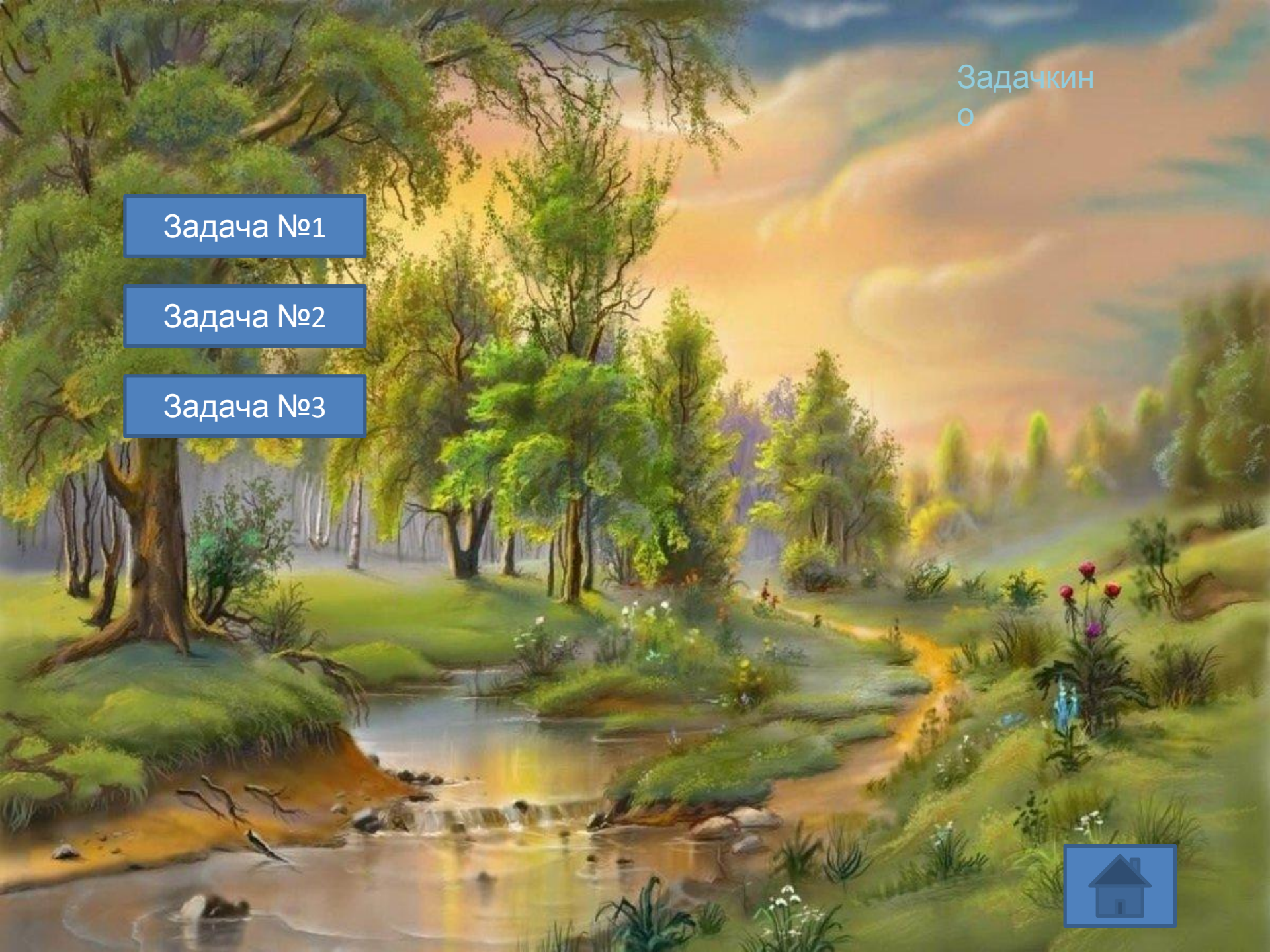

Задачкино

Задача №1

Задача №2

Задача №3

Сколько всего дней в неделе?

Какой день идет после четверга?

Какой день идет перед средой?

Как называется пятый день недели?

1 2 3 4 5 6 7

Воскресенье | Пятница | Среда

Вторник | Пятница | Понедельник

Суббота | Пятница | Среда

Речкино

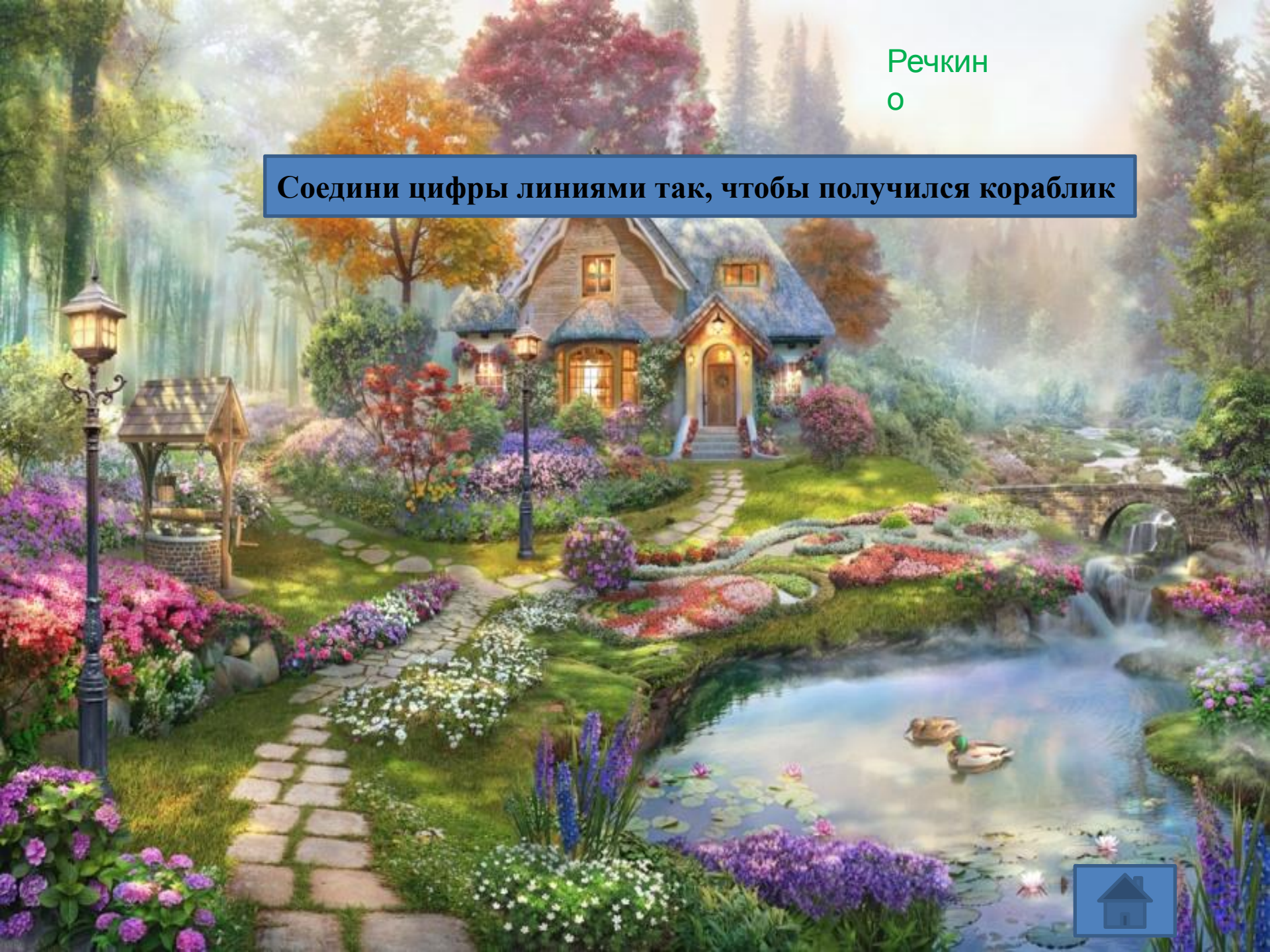

Соедини цифры линиями так, чтобы получился кораблик

Считайкино

Задание №1

Задание №2

Задание №3

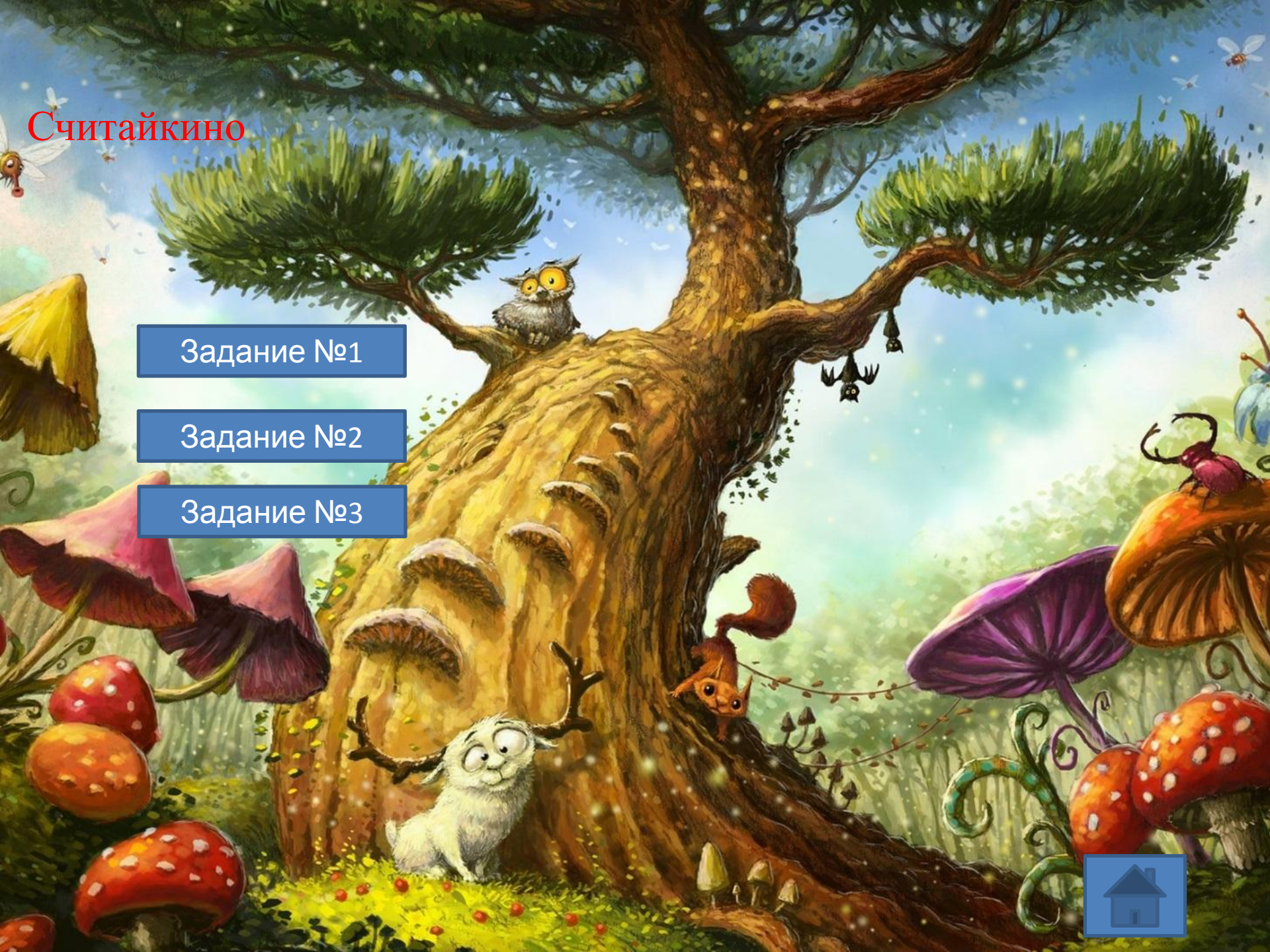

Фигуркино

Задание №1

Задание №2

http://gallery.world/wallpaper/500002.html

Вставь предыдущие и последующие числа для данных чисел

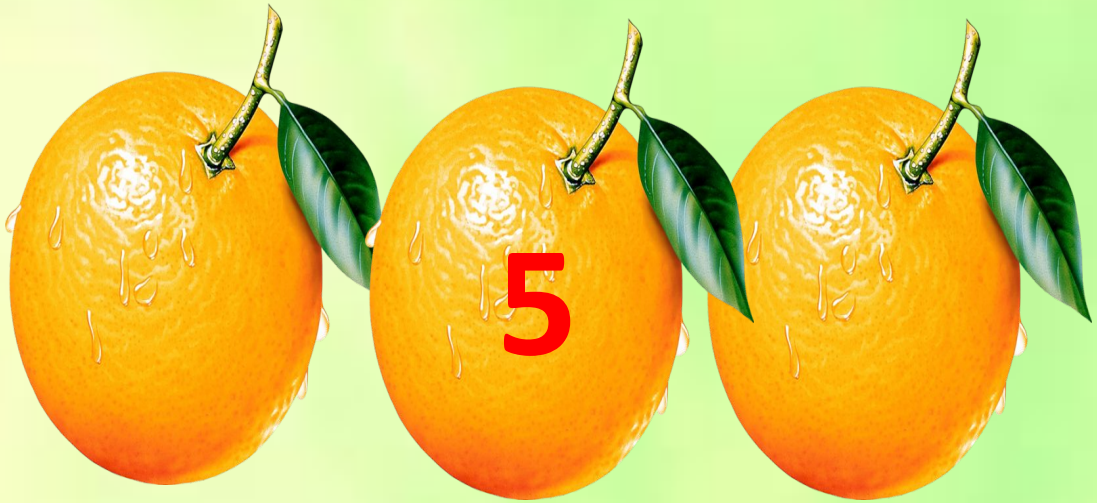

1 2 3 4 5 6 7 8 9 0

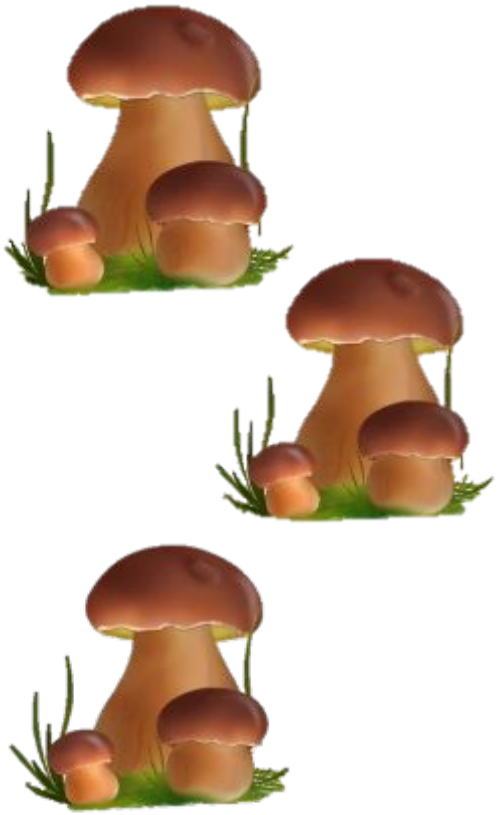

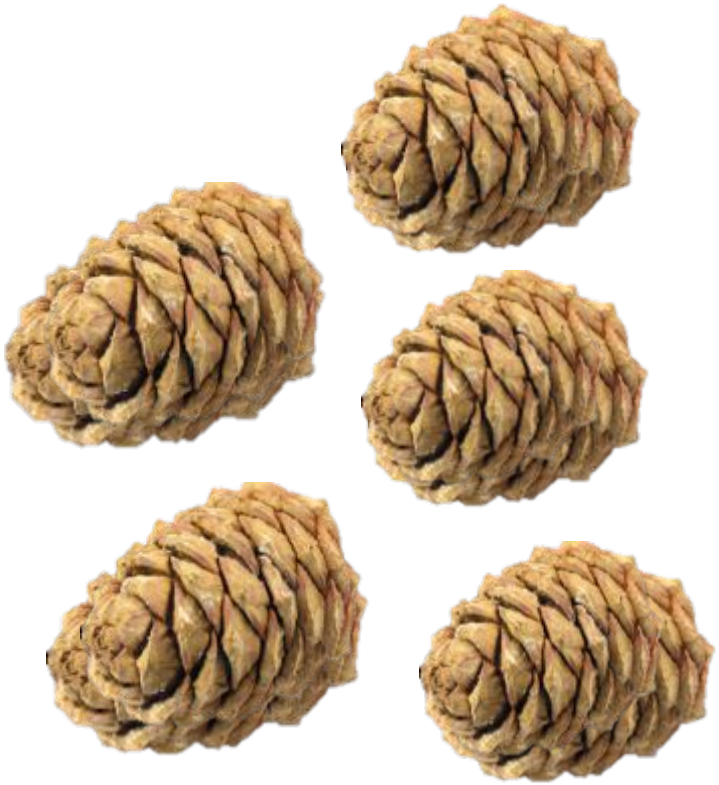

Посчитай, количество грибов, шишек
Чего больше?

4 5 7 9

< > =

Помоги найти белочке соседей чисел , изображенных на яблоках

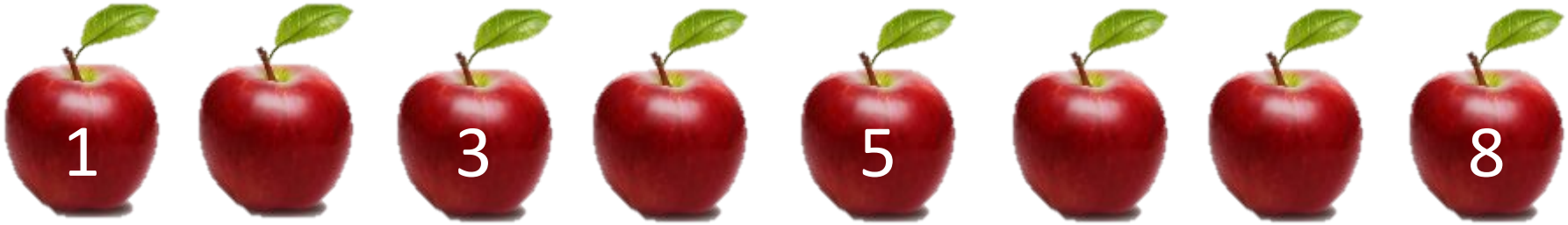

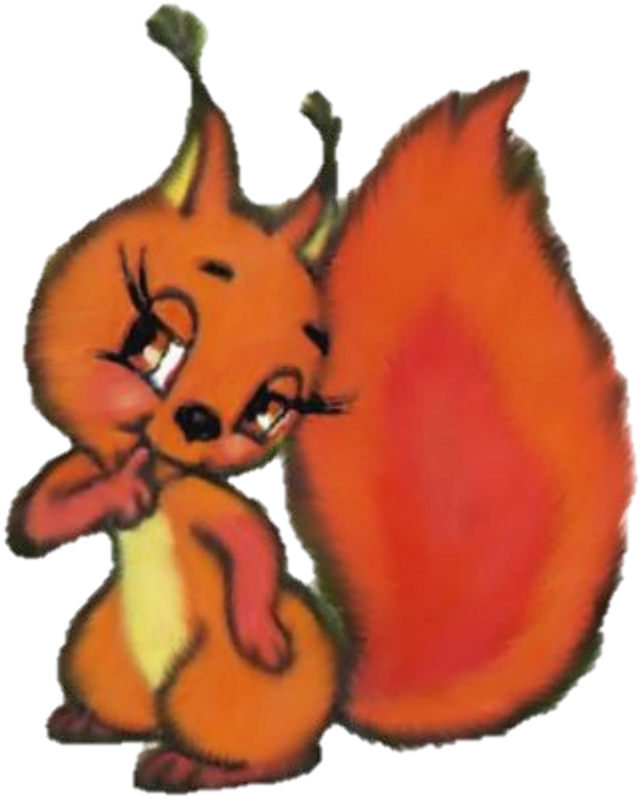

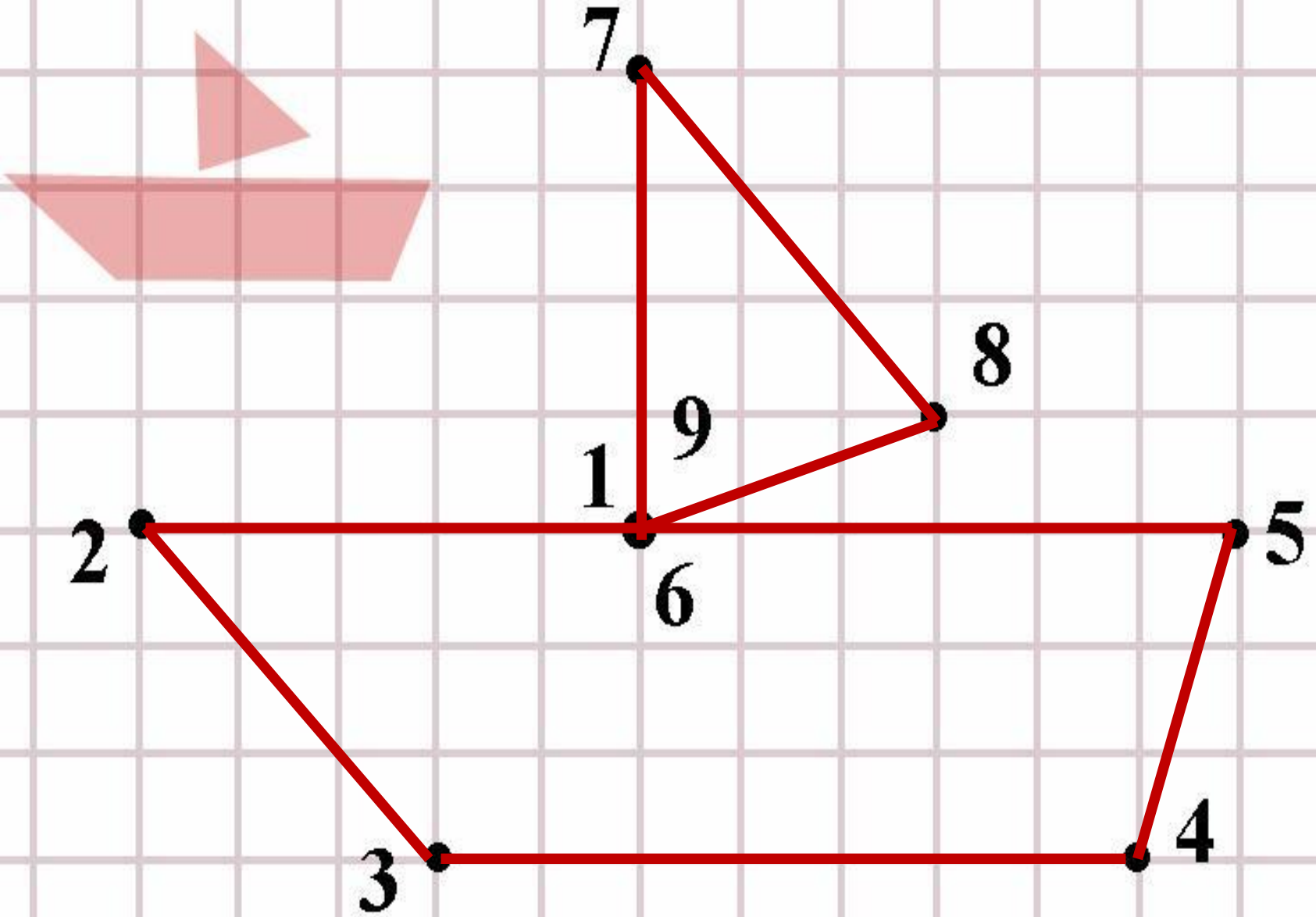

2

4

9

0

7

3

5

6

7
8
9
1
2
6
5
3
4

Сколько получится, если число 5 уменьшить на 2?

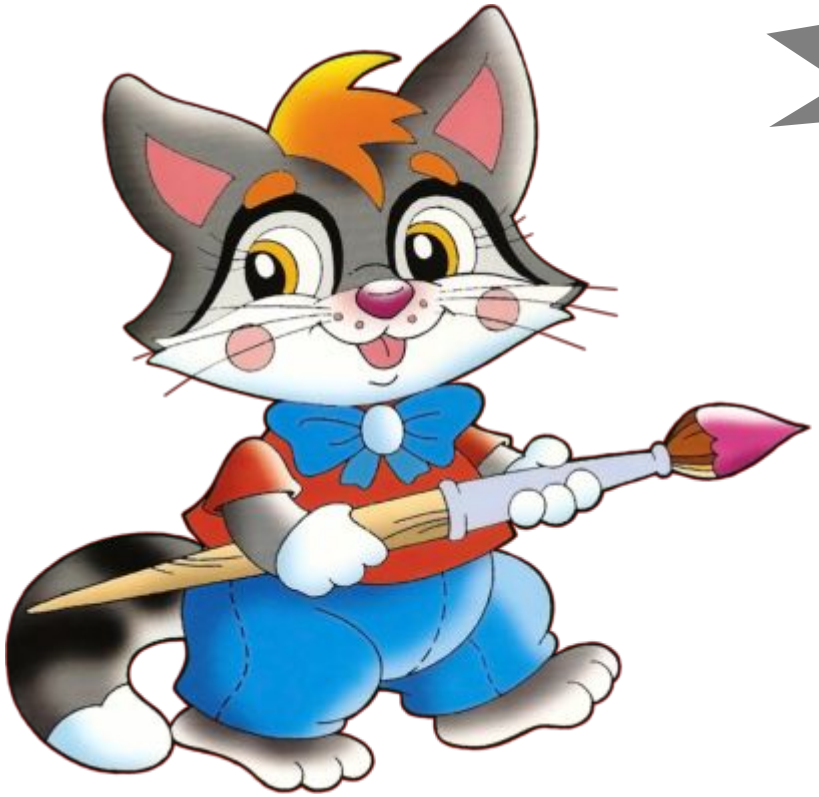

3

7

8

Найдите сумму чисел 5 и 2

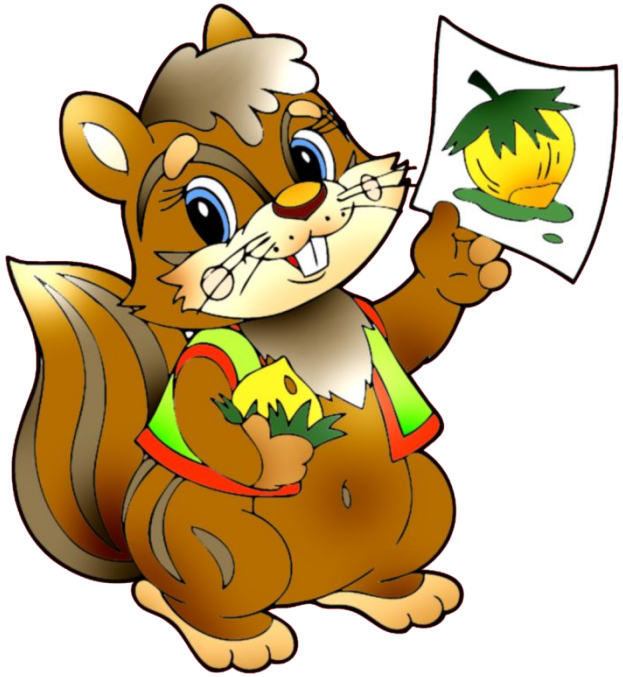

13

3

7

У Юры было 6 кубиков, а у Миши на 2 кубика меньше. Сколько кубиков у Миши?

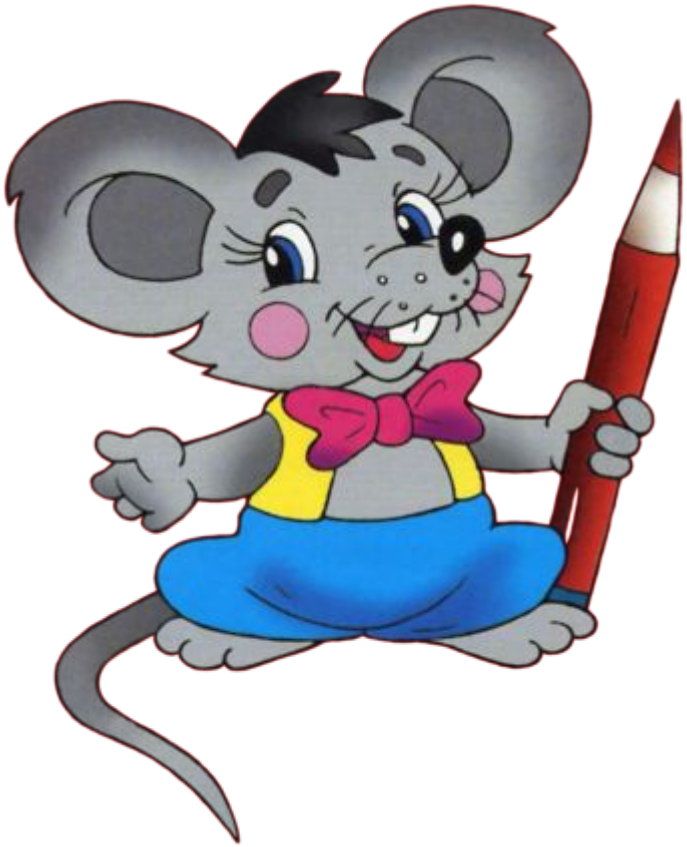

10

8

4

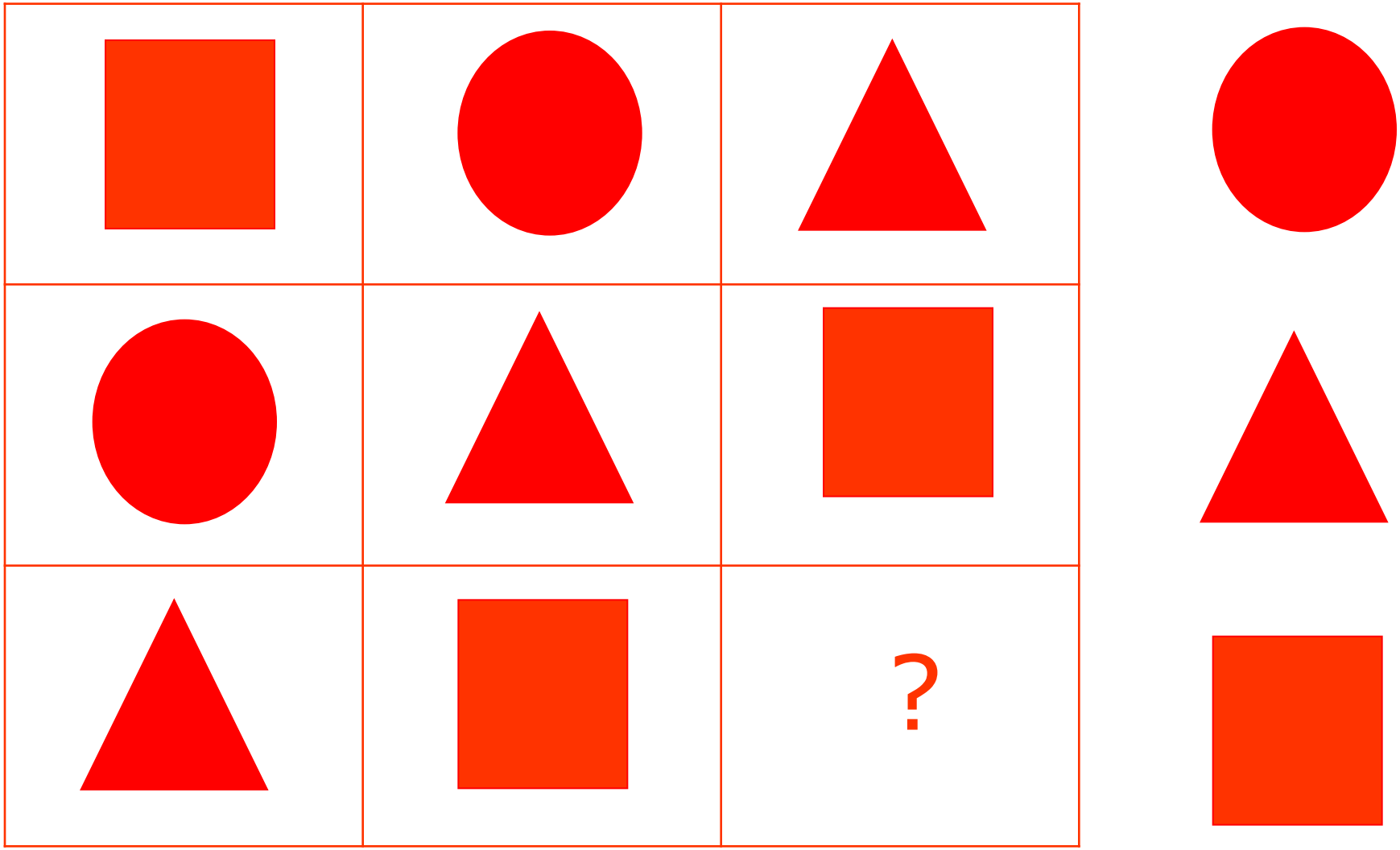

Подумай хорошенько, какой фигуры не хватает?

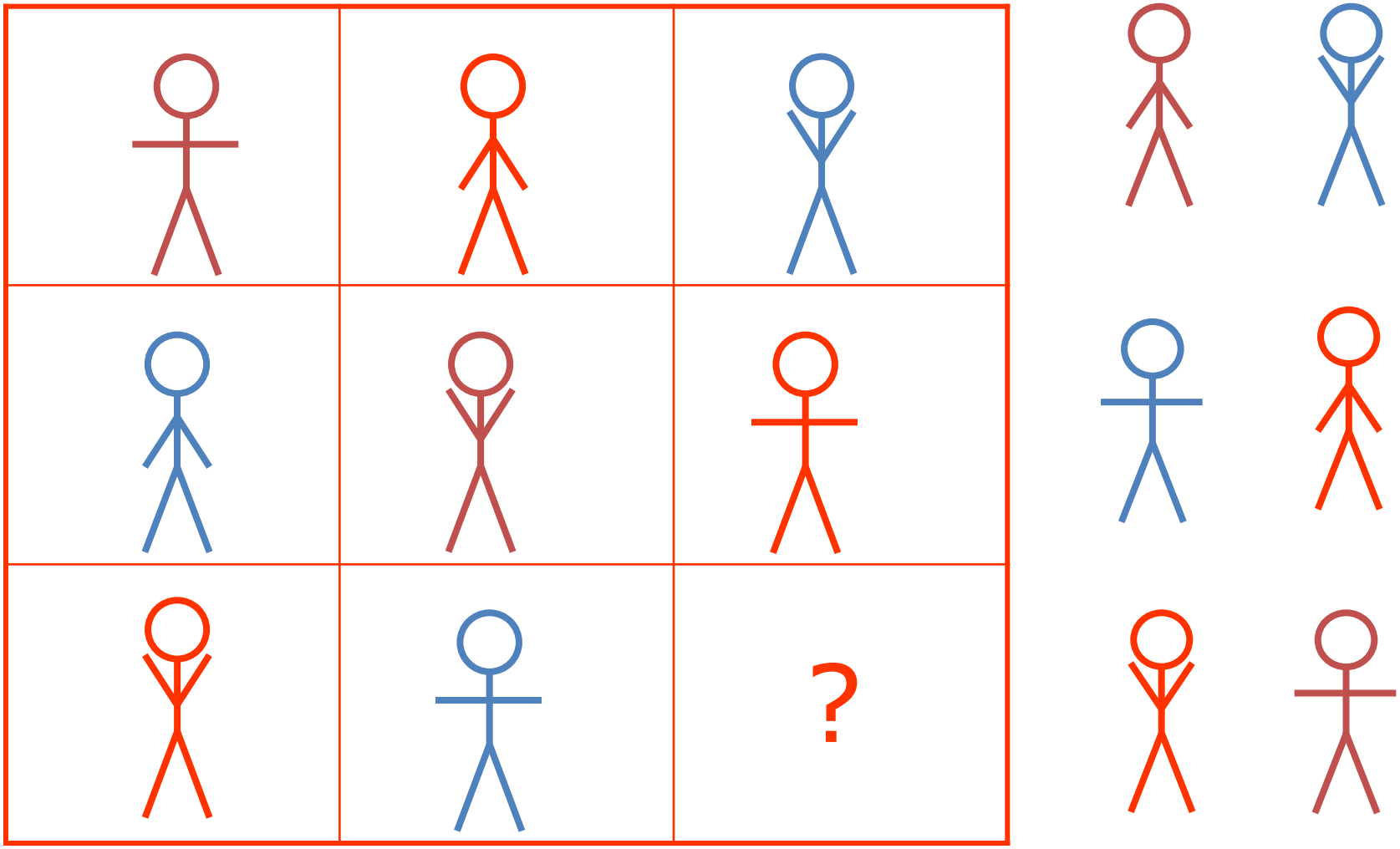

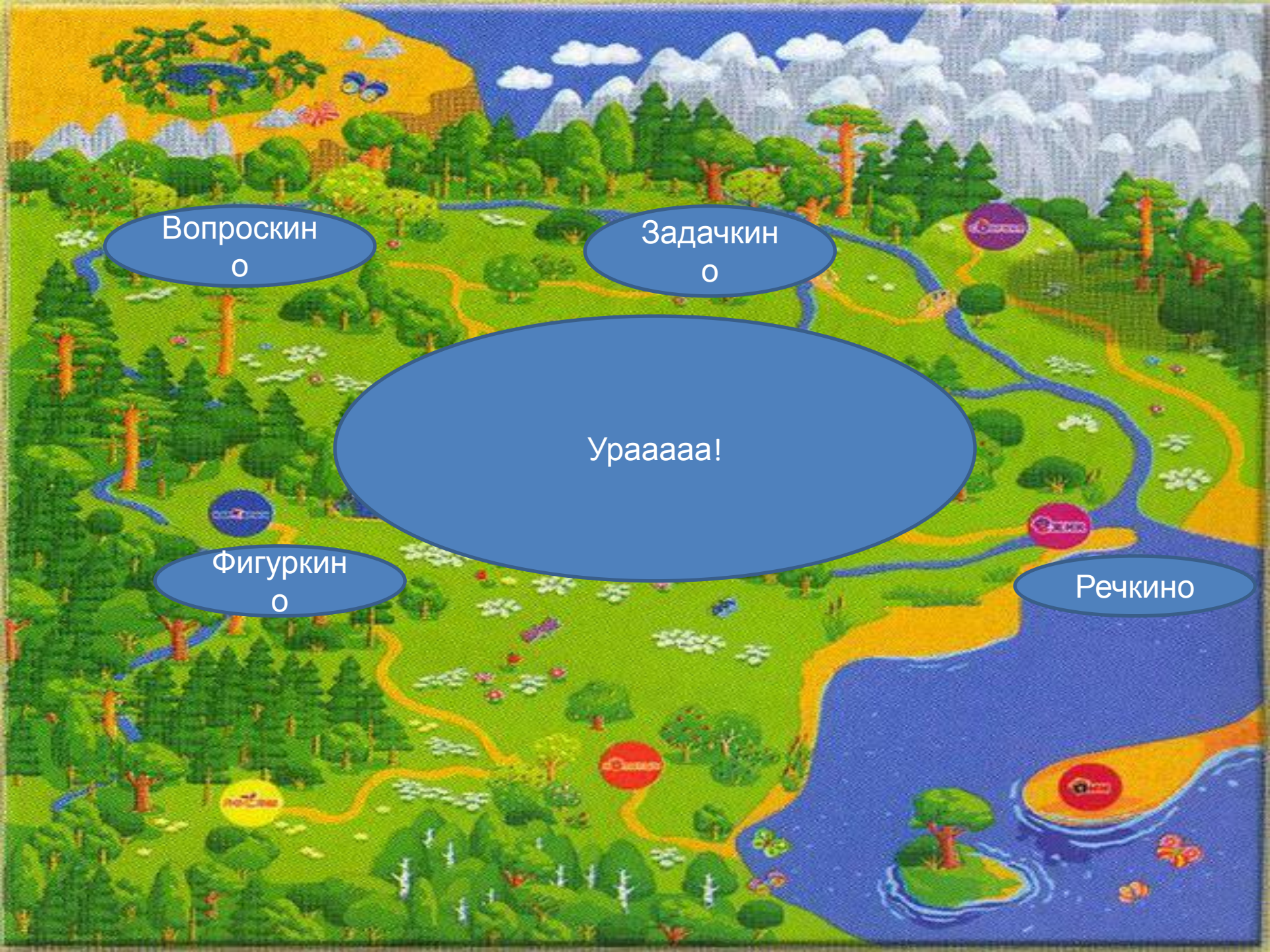

Какого человечка нужно поставить вместо знака вопрос?

Вопроскино
Задачкино
Ураааааа!
Фигуркино
Речкино

Молодец!

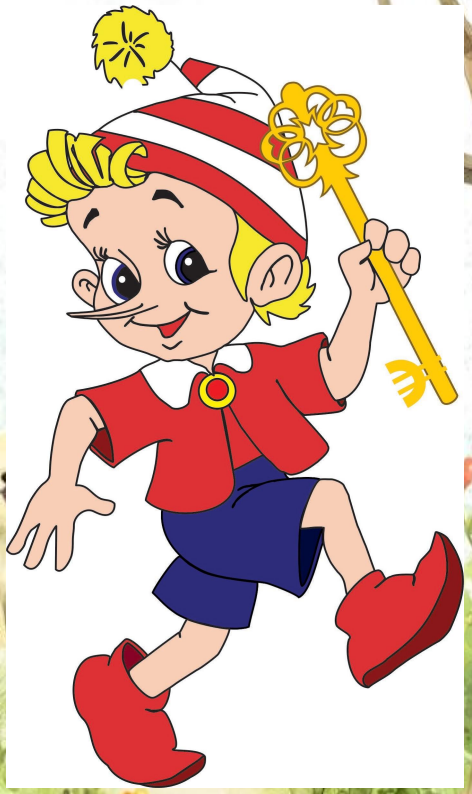

Конец!