Математика

Периметр многоугольника.

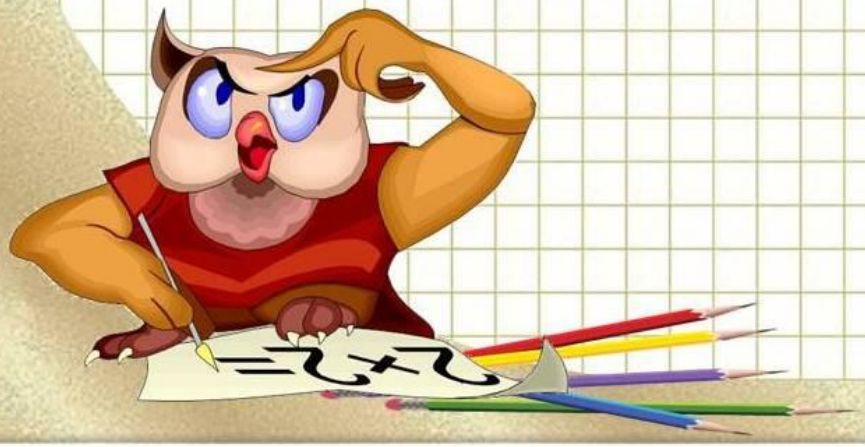

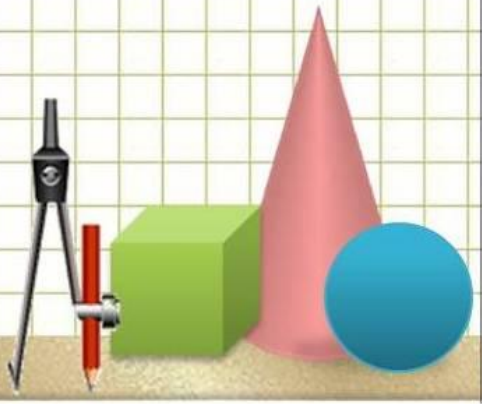

Как представить длину пройденного пути, если ученик побывал везде?

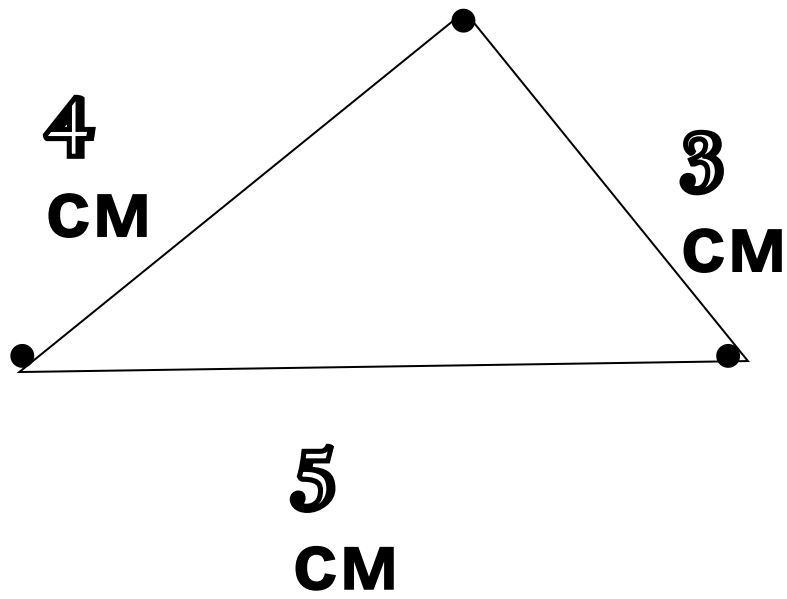

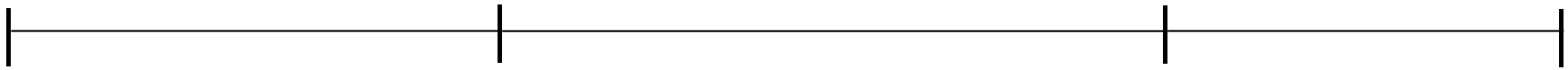

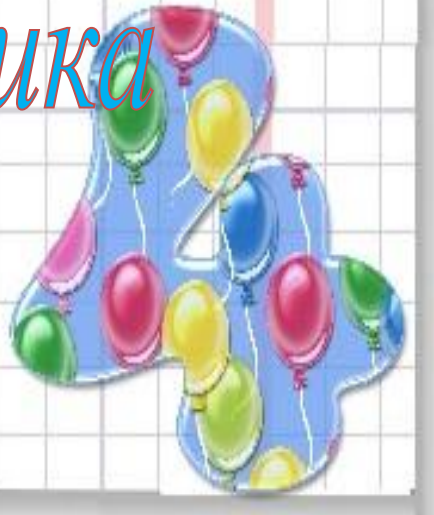

4 см + 5 см + 3 см = 12 см – длина пройденного пути

$$4+5+3=12 \text{ см}$$

сумма длин сторон треугольника

Что такое периметр?

Сумма длин сторон многоугольника-

периметр.

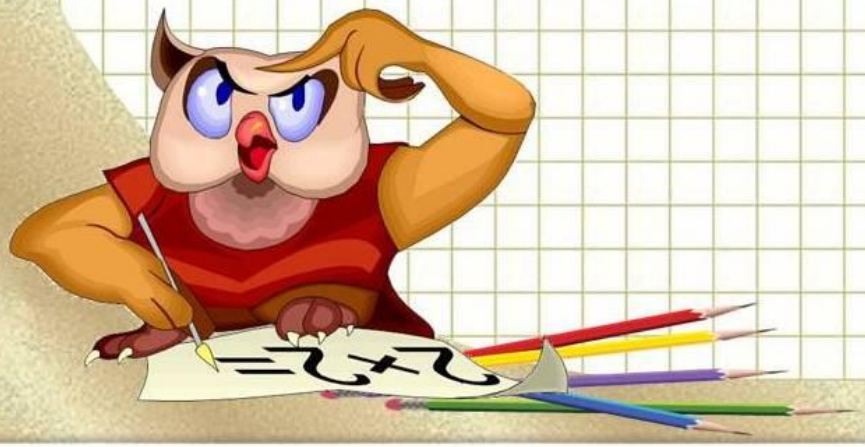

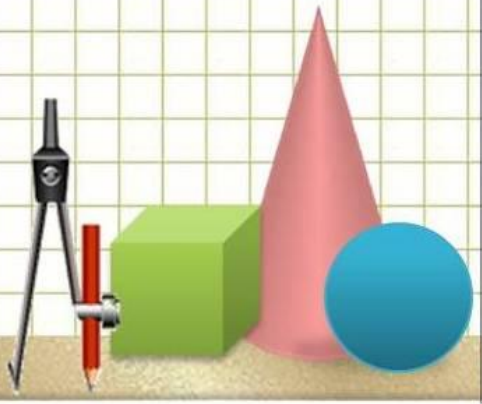

Найди периметр четырёхугольника.

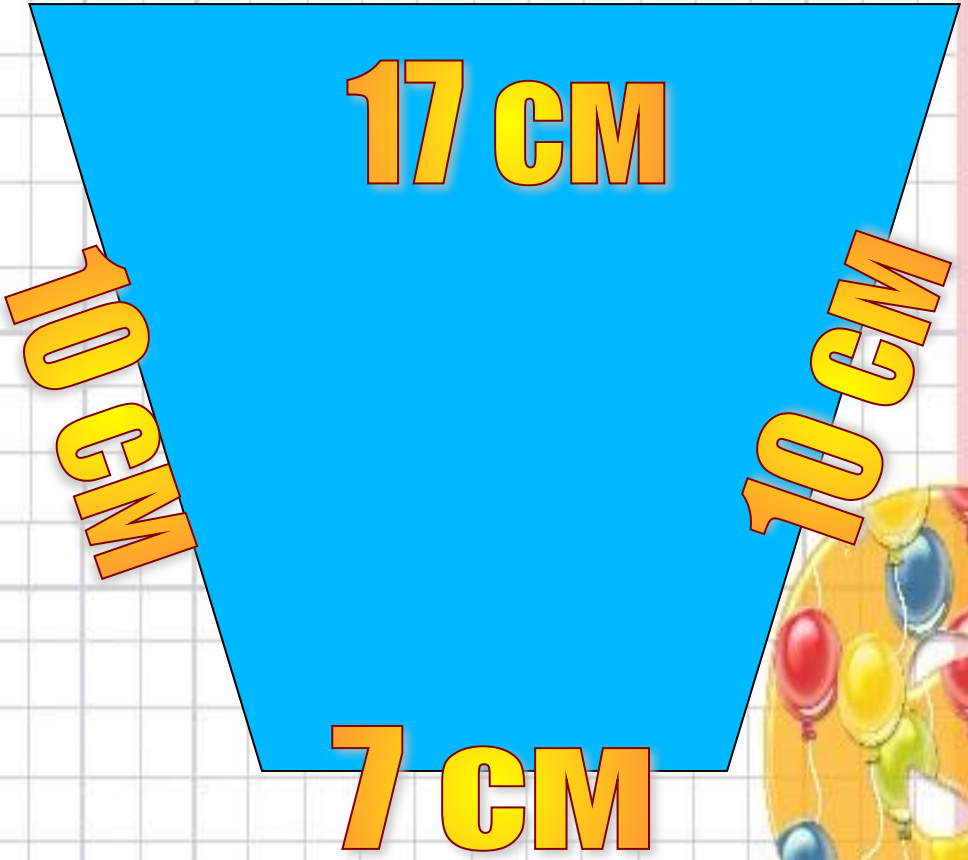

Решение.

17+10+7+10 = 47 (см)

Ответ: периметр 47см.

Найди периметр пятиугольника.

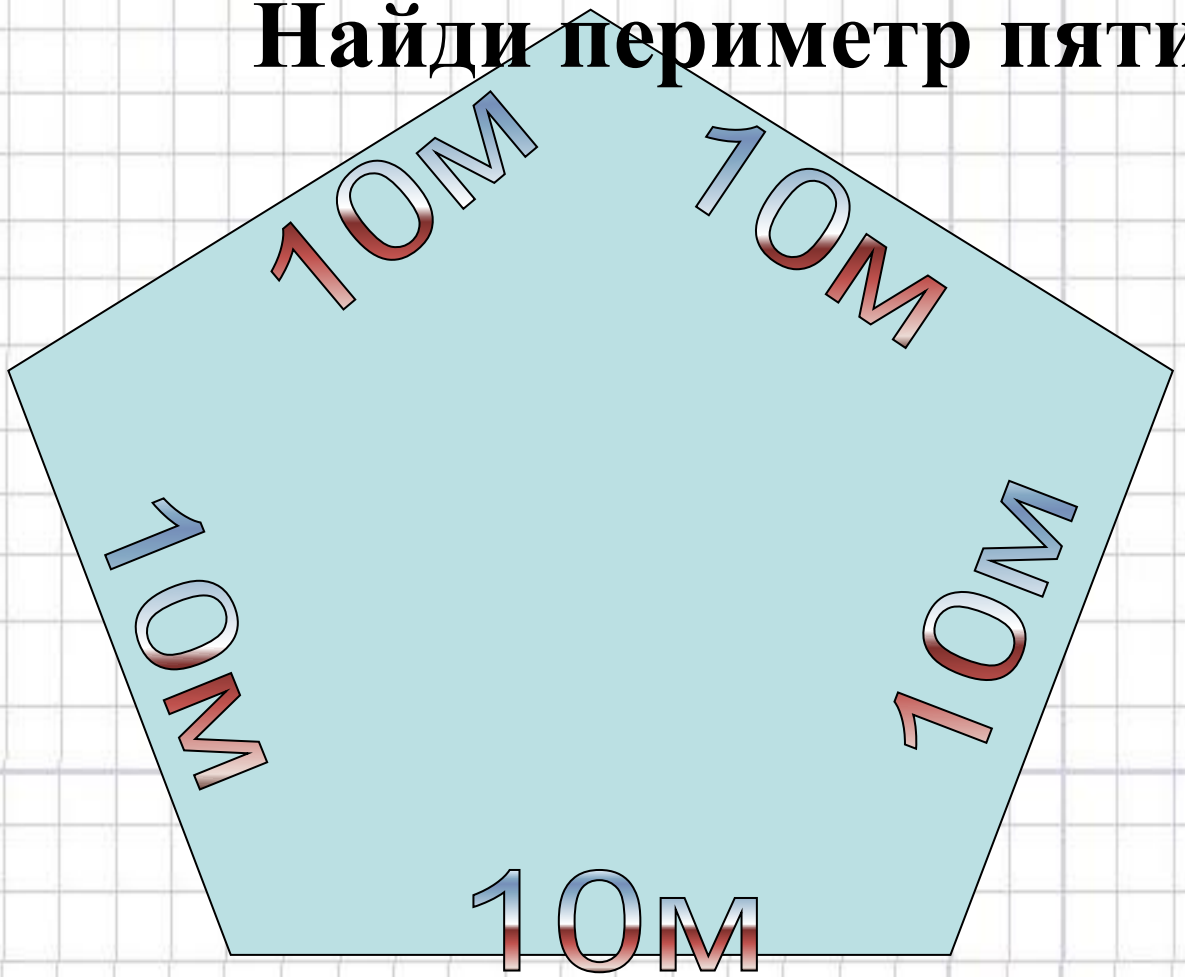

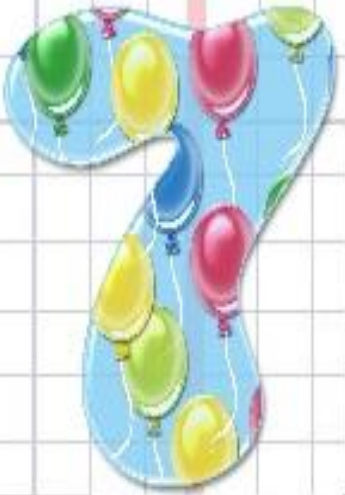

Решение.

10+10+10+10+10 = <u>50</u> (м)

Ответ: периметр 50 м.