Периметр прямоугольника

Урок математики
во 2 классе

Назовите геометрические фигуры

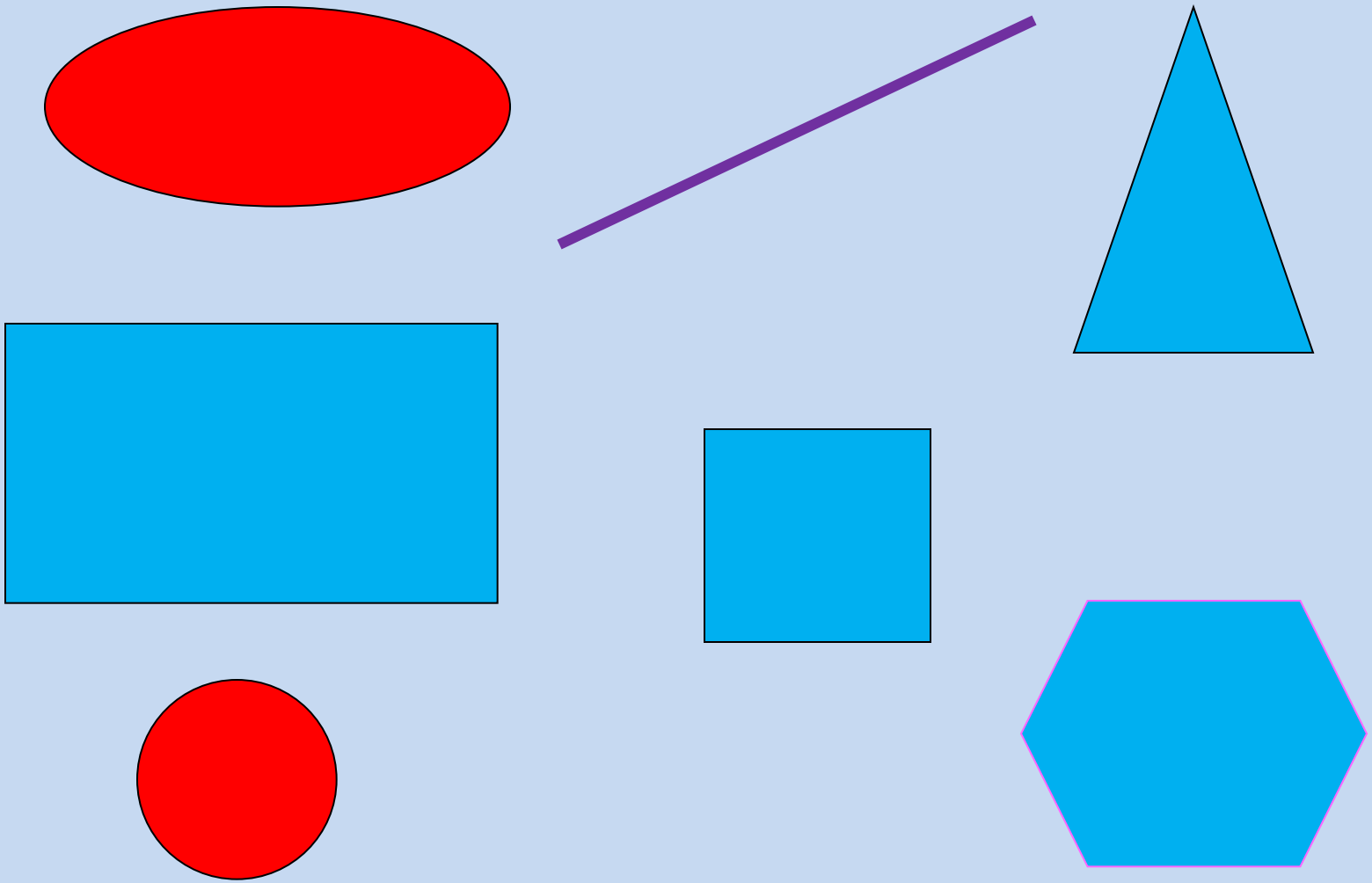

Назовите общую часть фигур

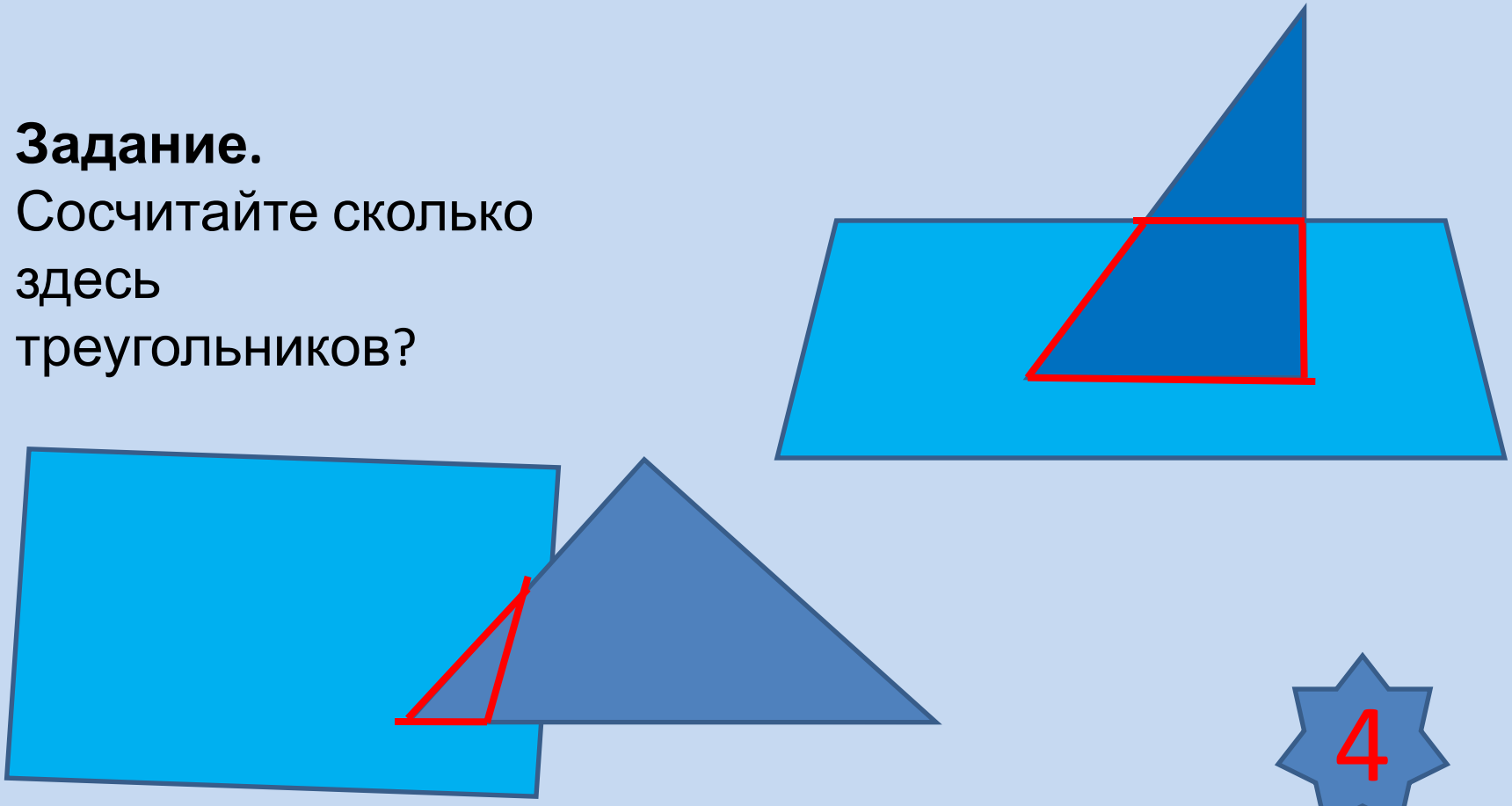

Задание.
Сосчитайте сколько здесь треугольников?

4

Чему научимся на уроке?

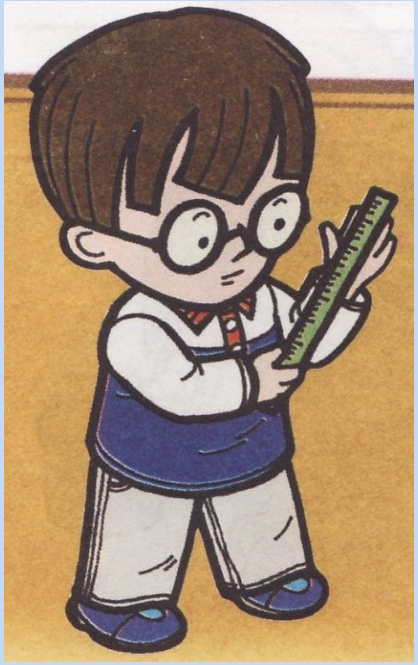

1. Узнаем, что такое периметр.
2. Научимся измерять периметр.
3. Познакомимся с формулой нахождения периметра прямоугольника.

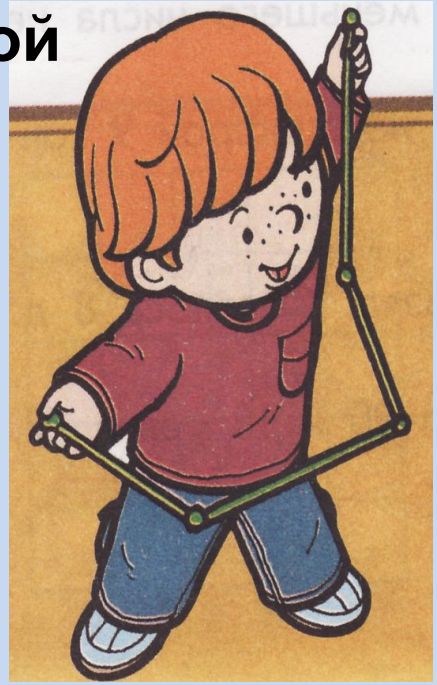

Что такое периметр?

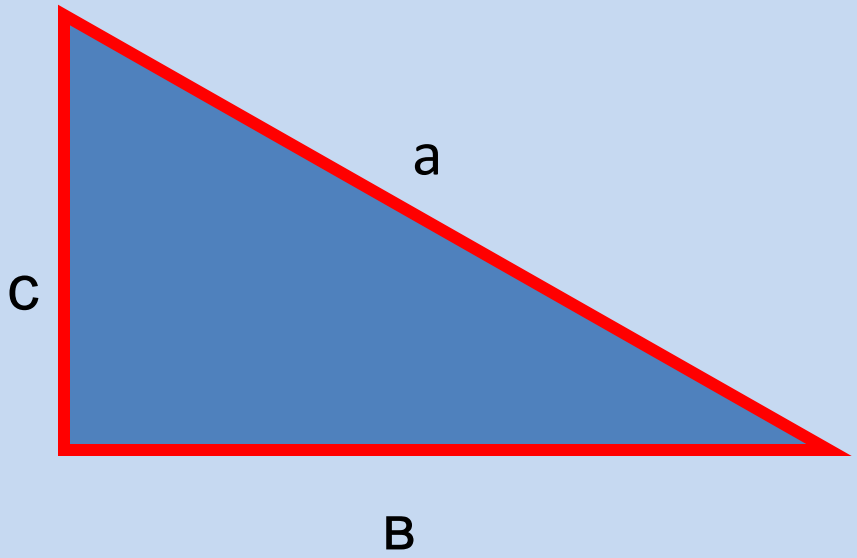

Периметр – это сумма длин всех сторон

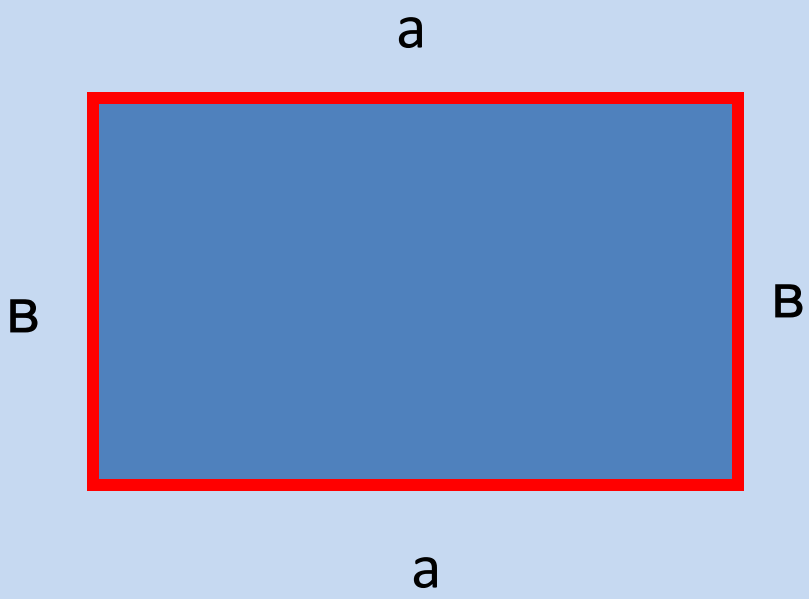

P = a + b +c

P = a + b +a + b

Как измерить периметр?

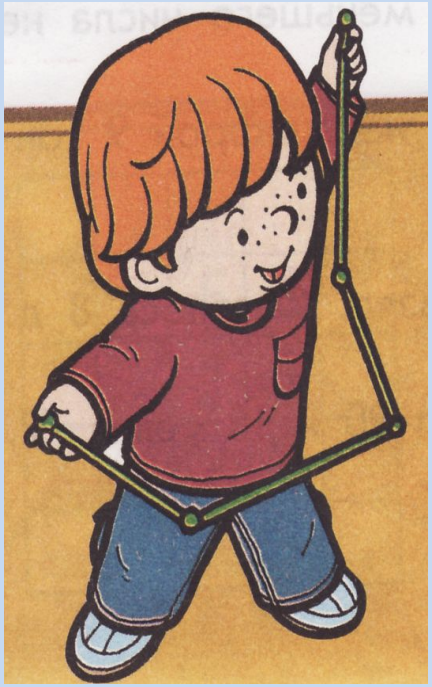

1. Начерти прямоугольник .
2. Измерь длины всех сторон по порядку.
3. Сложи длины всех сторон.

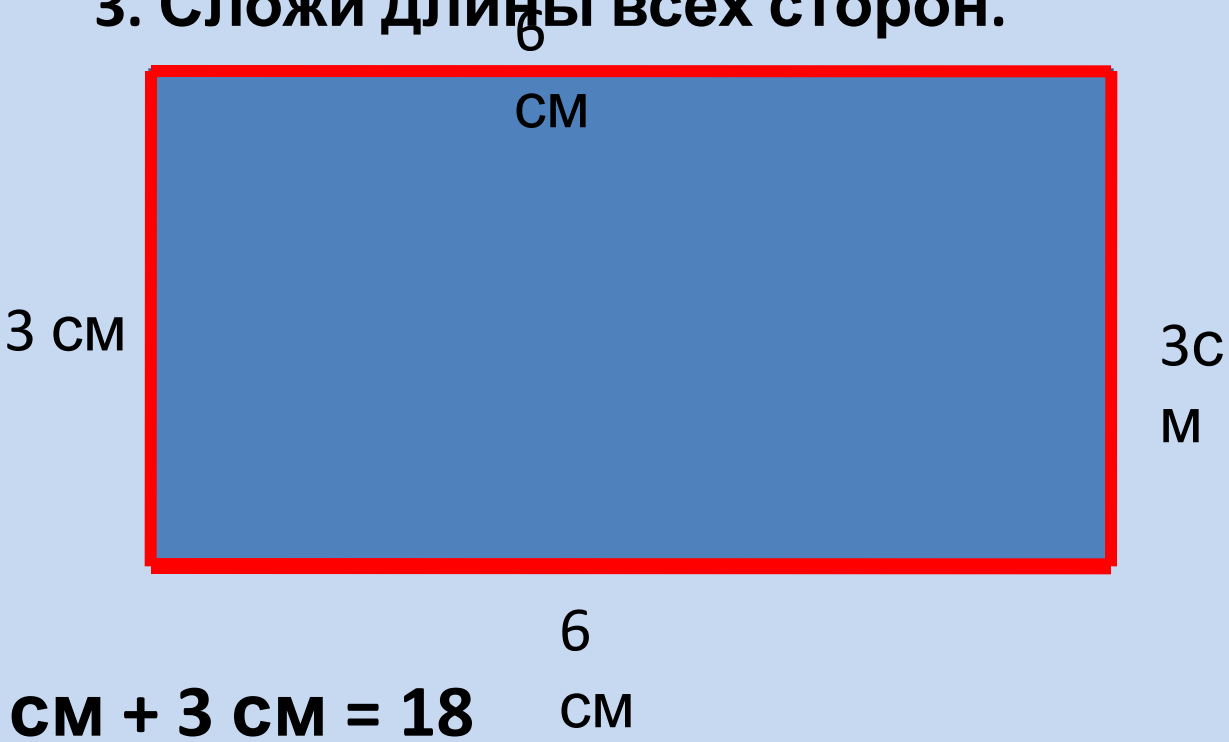

6 см + 3 см + 6 см + 3 см = 18 см

Формула нахождения периметра

Вопрос.
Как можно быстрее найти периметр прямоугольника?

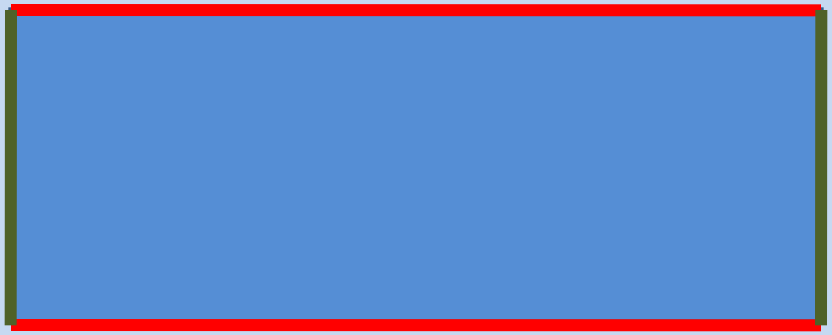

$$P = (a + b) \cdot 2$$

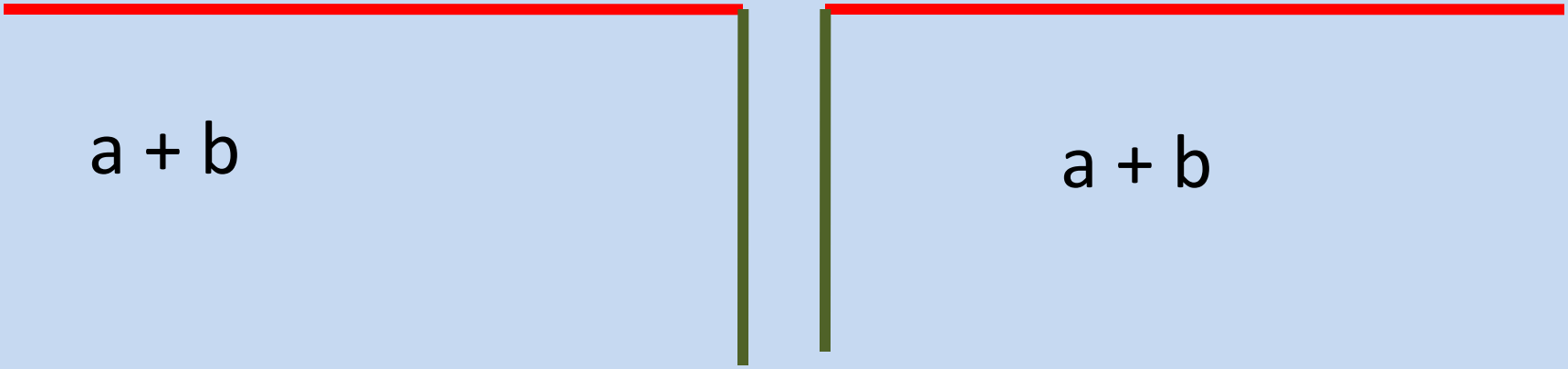

Реши задачу

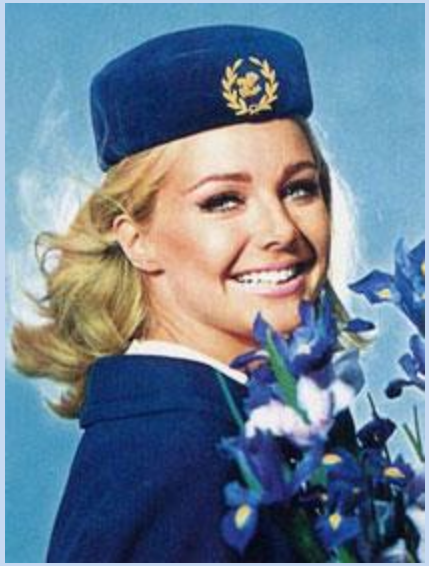

Мама
32
года

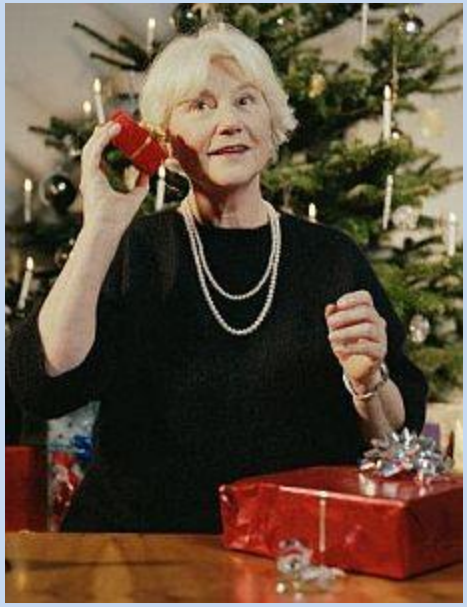

Бабушка
на 3 года моложе дедушки
? лет

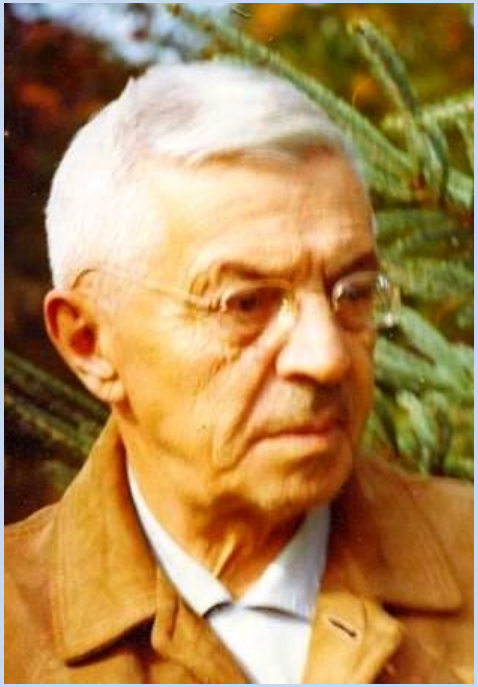

Дедушка
старше мамы на 30 лет
? лет

Проверь себя

1. Что нового узнали на уроке?
2. Что такое периметр?
3. Как найти периметр прямоугольника?
4. Назовите формулу периметра прямоугольника.
5.

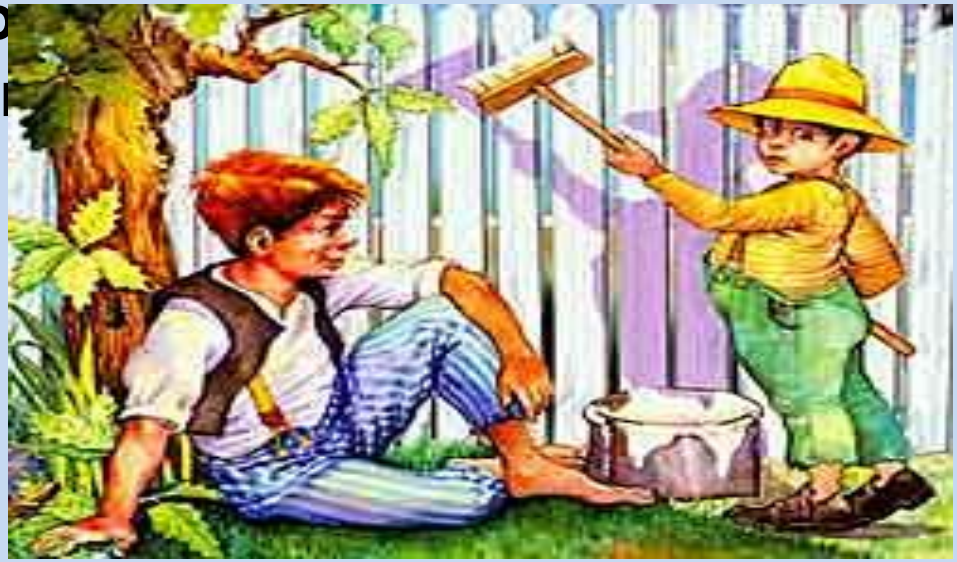

В каких жизненных ситуациях необхо
уметь