ОТРЕЗОК. ДЛИНА ОТРЕЗКА.

Коломоец Елена Петровна
Учитель математики
МБОУ Гимназия 12
Г. Ленинск-Кузнецкий

5 класс

1. Поставьте в тетради две точки.

2. Обозначьте их буквами Р и К.

3. Соедините точки Р и К разными способами.

- ОТРЕЗОК – это часть прямой, ограниченной двумя точками.

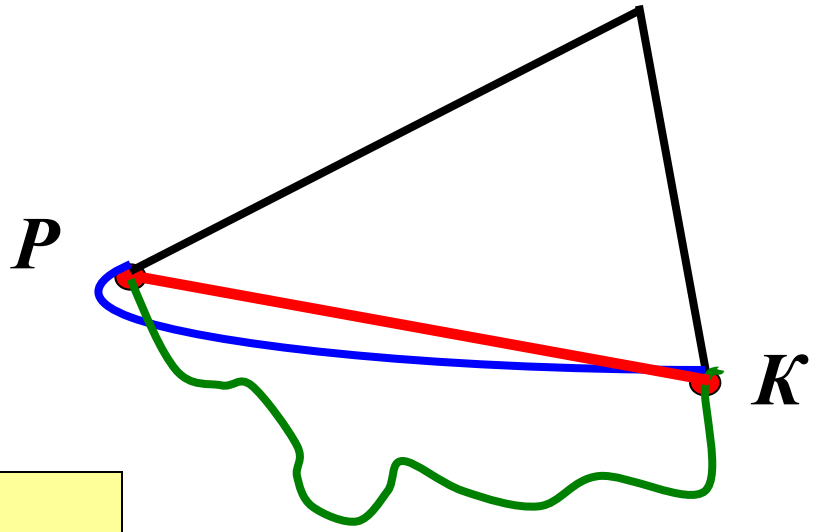

- Точки Р и К- концы отрезка.
- Запись РК или КР.

РК - отрезок

Определите, какие из точек лежат на отрезке АВ, а какие не лежат.

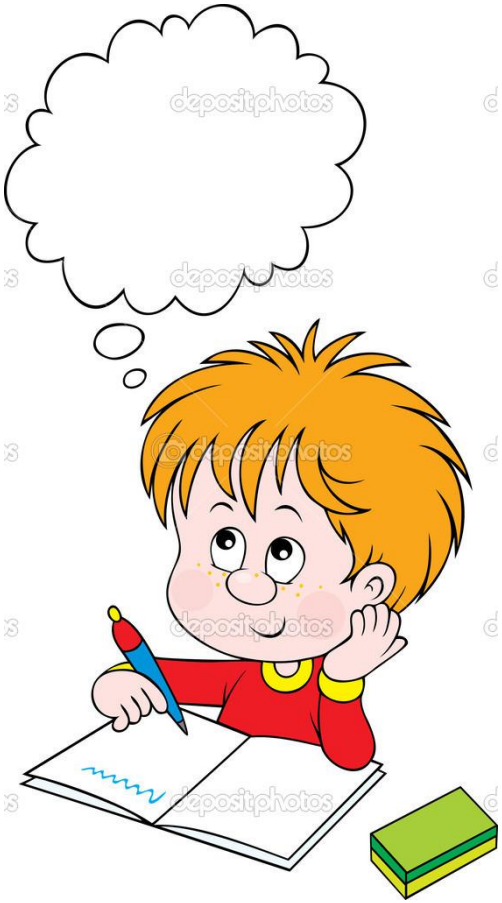

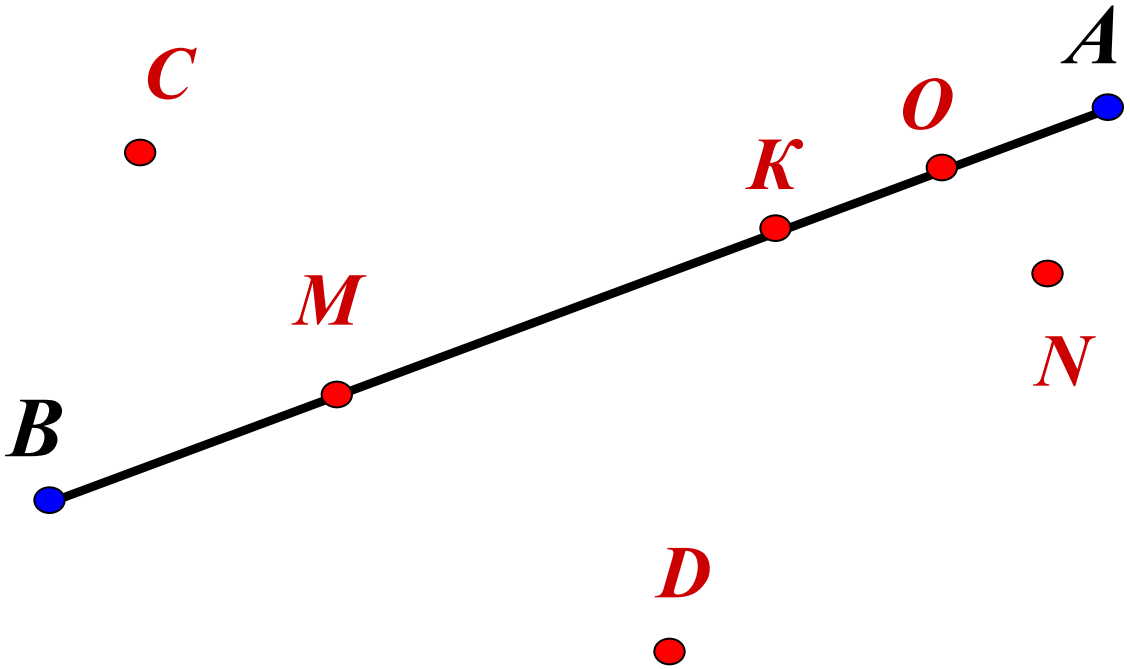

Сколько на рисунке отрезков? Запишите их.

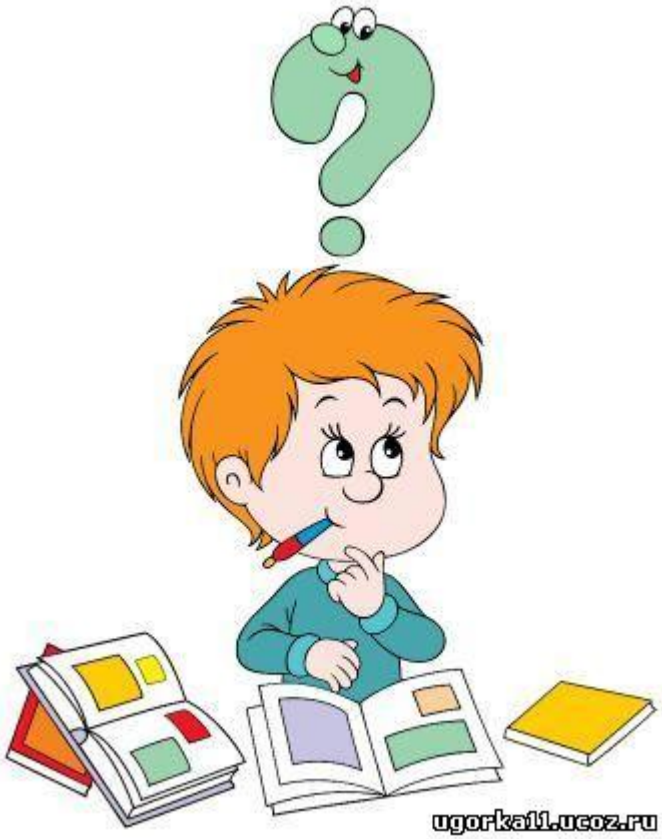

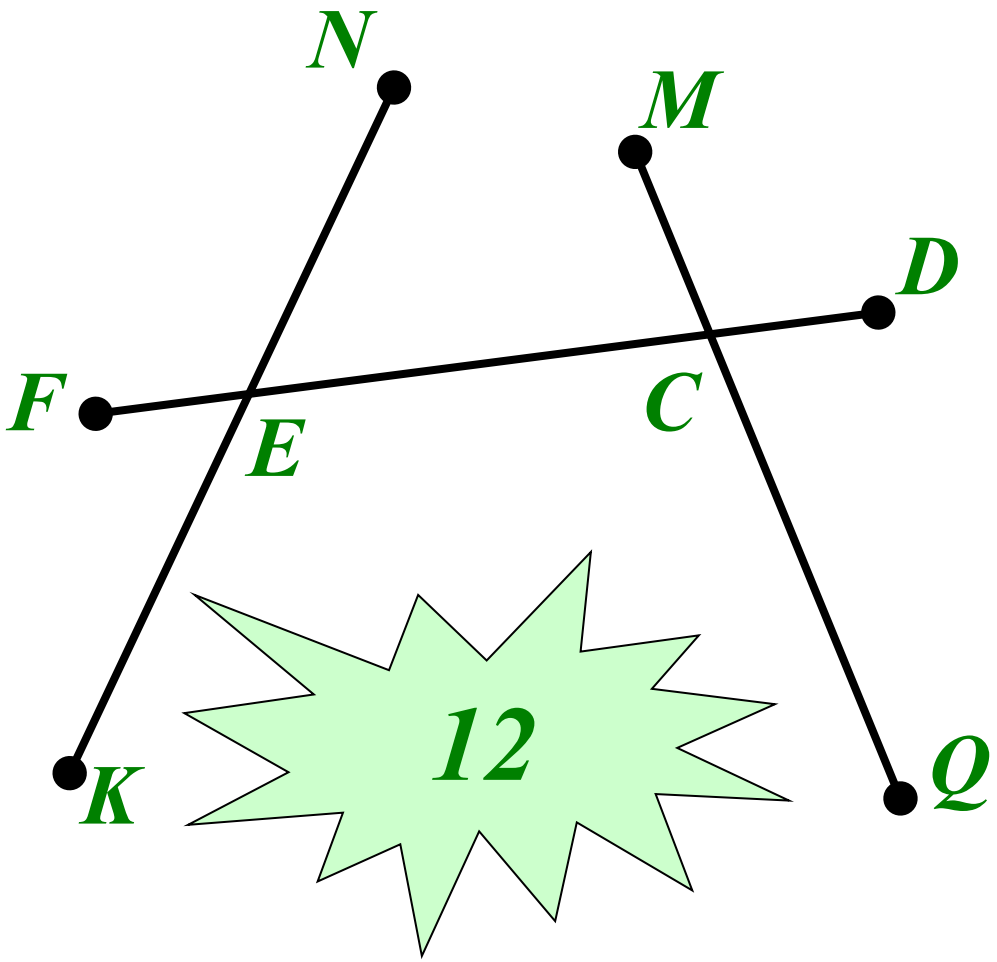

Упражнения

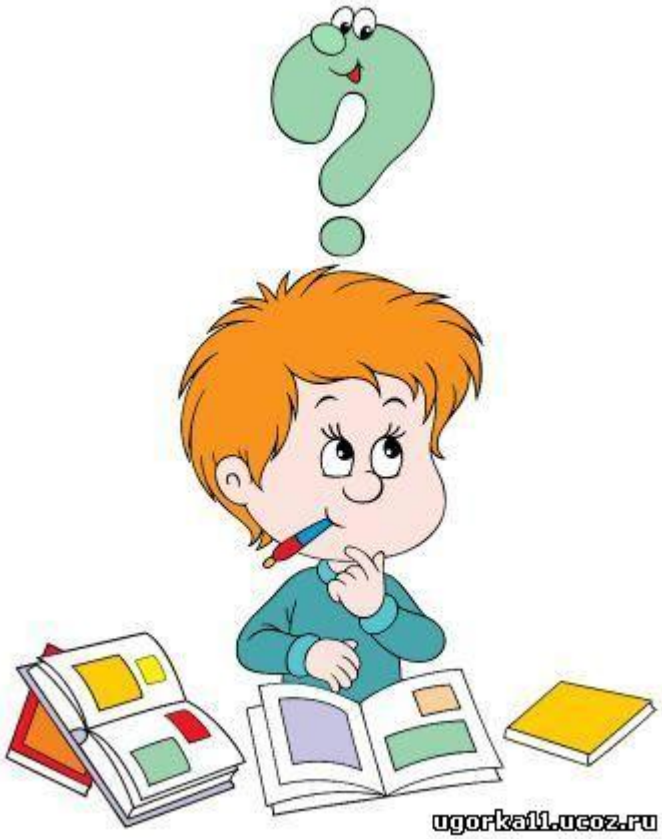

- №31
- №32
- №33

ФИЗКУЛЬТМИНУТКА

ДЛЯ ГЛАЗ

- Вертикальные движения глаз.

- Горизонтальные движения глаз.

- Вращения глазами.

- Нарисовать глазами спираль.

Сравнение отрезков

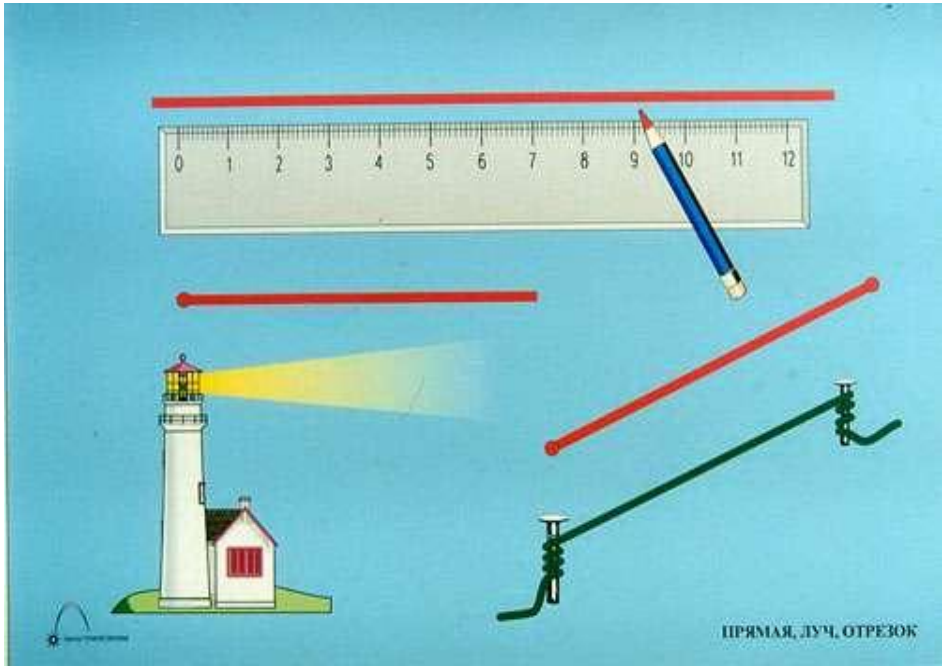

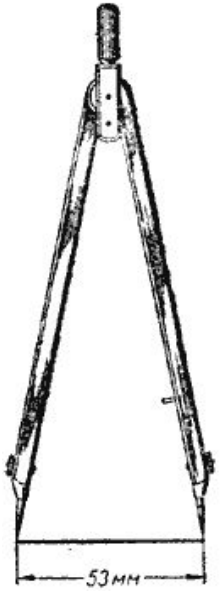

Черт. 28.

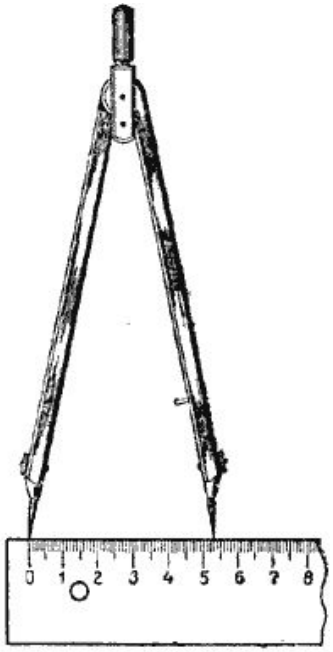

Черт. 29

Сравнение отрезков

- Отрезки сравнивают наложением одного отрезка на другой
- С помощью измерителя

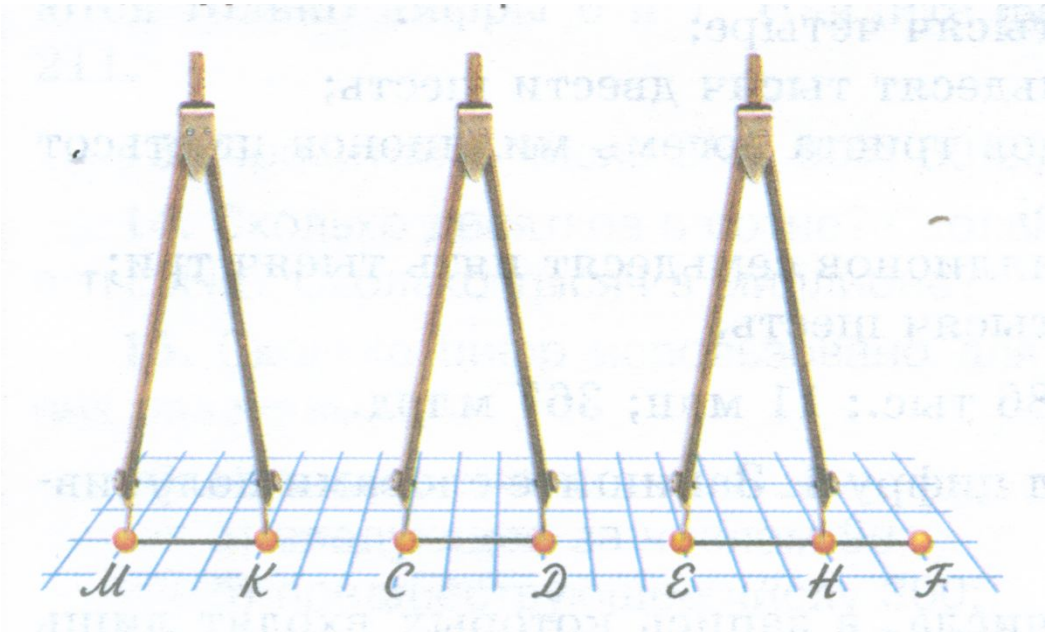

MK=CD

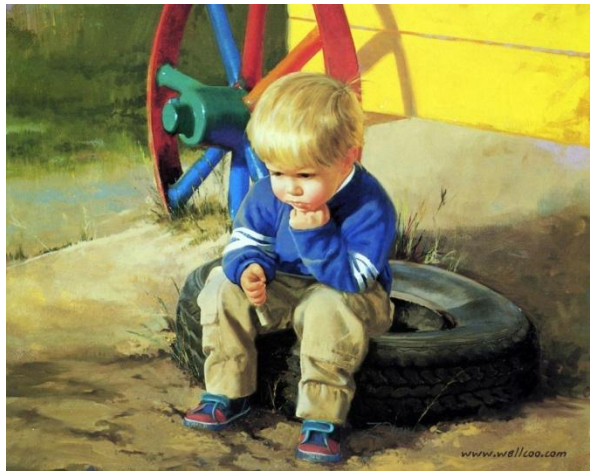

EH<EF

А ну-ка, подумай!

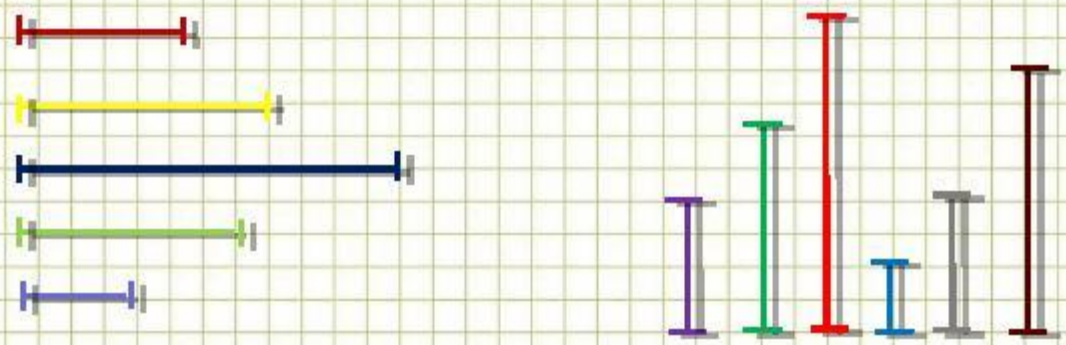

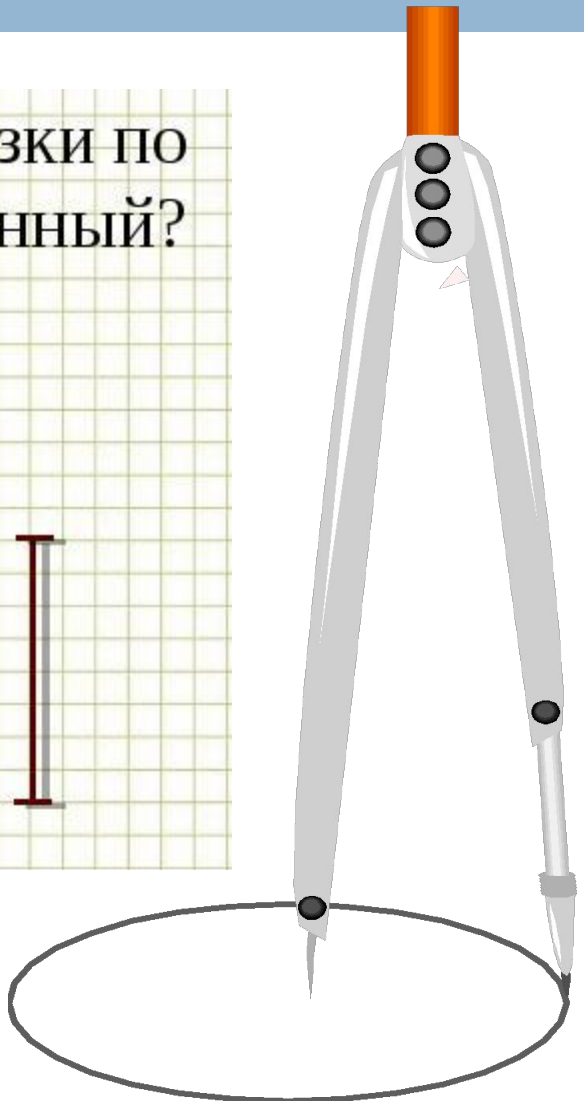

На каждом рисунке сравни отрезки по длине. Какой отрезок самый длинный? Самый короткий?

Домашнее задание:

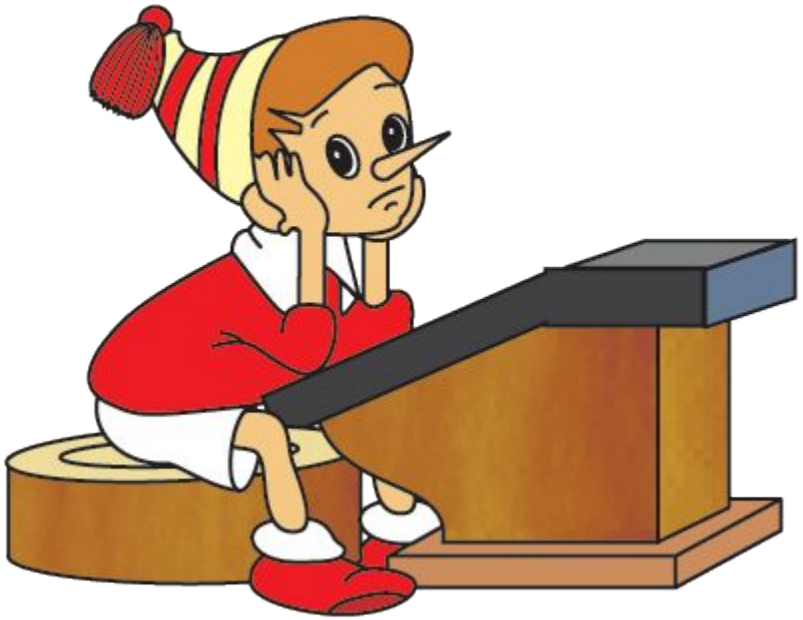

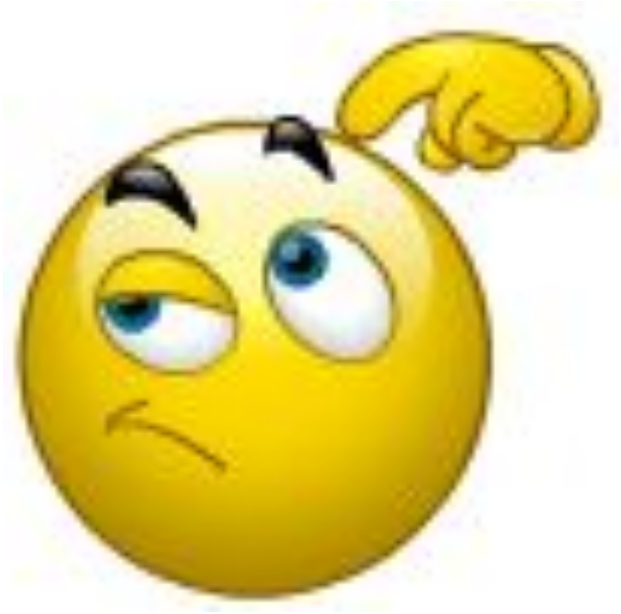

§2, №64(5;6); 65; 66