5 класс.

Учебник Зубаревой

Презентация

учителя высшей категории Лукахиной М. Ю.
МОУ СОШ №10 г. Ногинск Московской области

§50. Прямоугольный параллелепипед.

Геометрические тела.

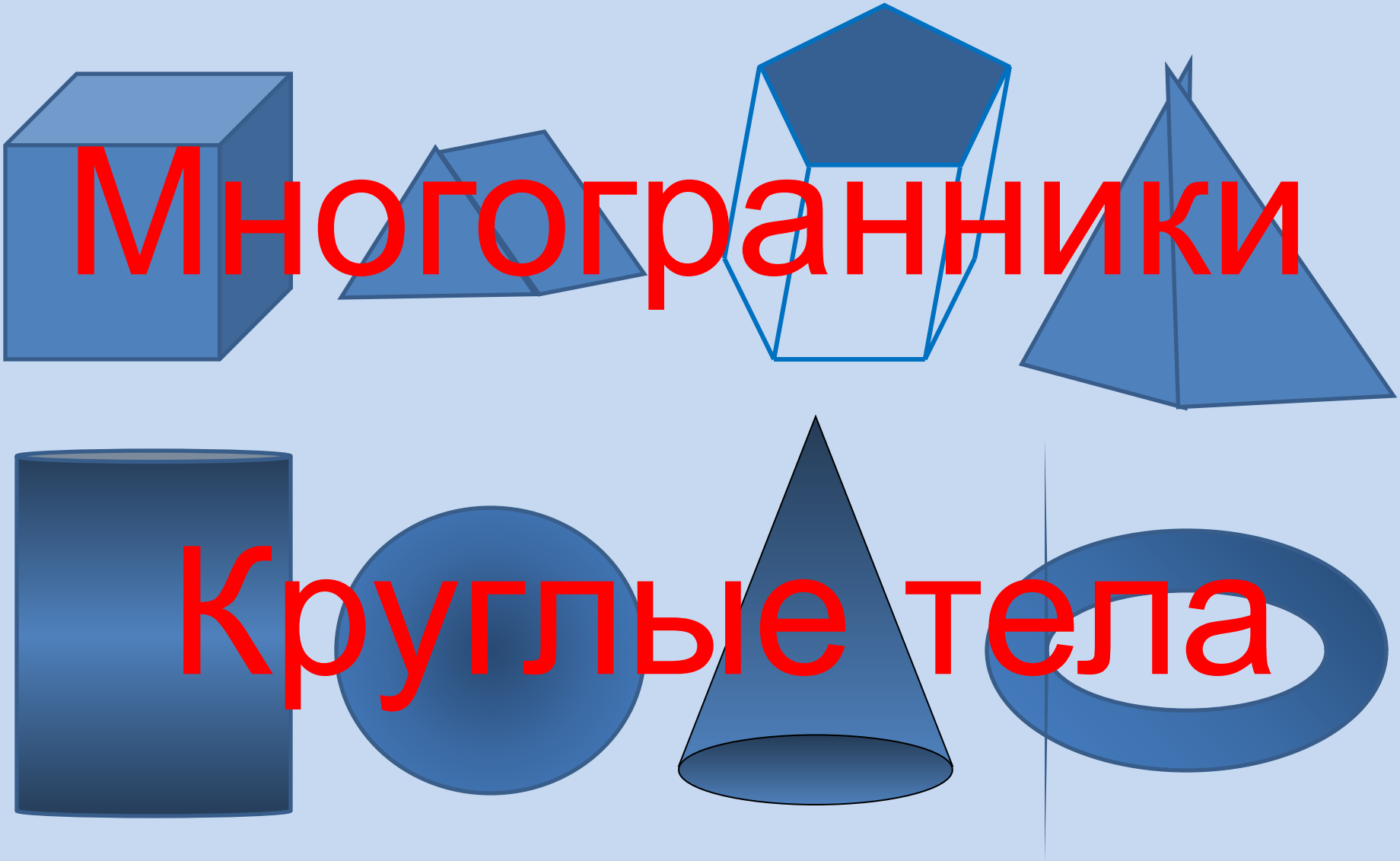

Прямоугольный параллелепипед

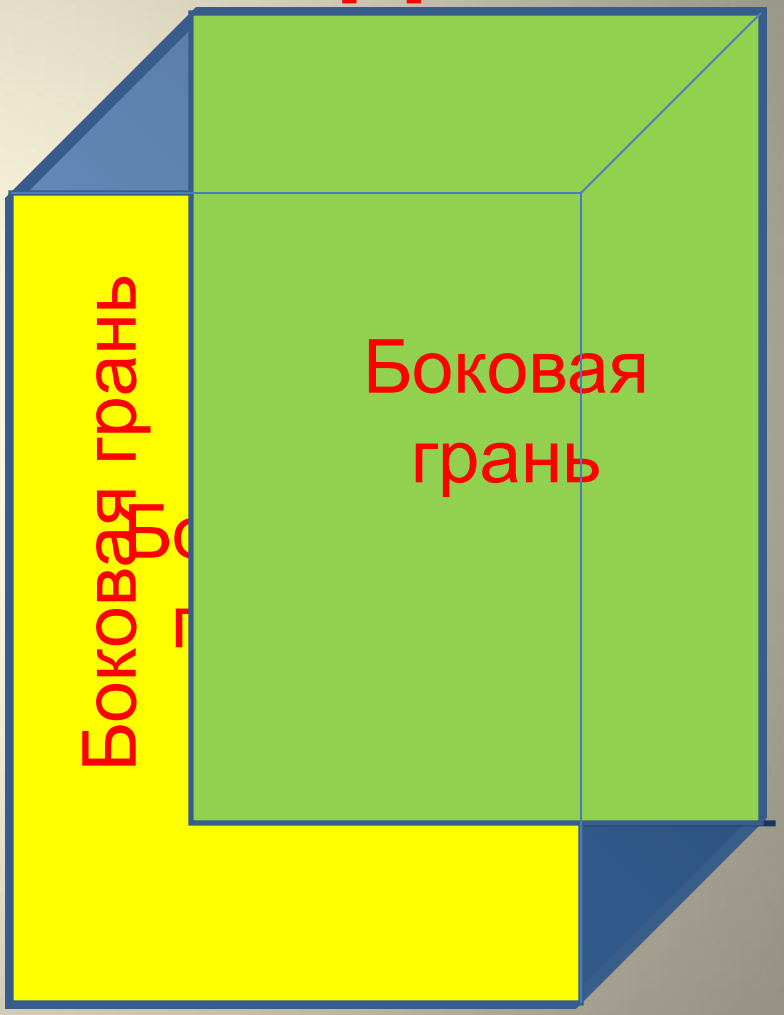

- 6 граней - прямоугольники
- 8 вершин
- В каждой вершине сходятся по 3 ребра
- Всего 12 ребер

Измерения прямоугольного параллелепипеда

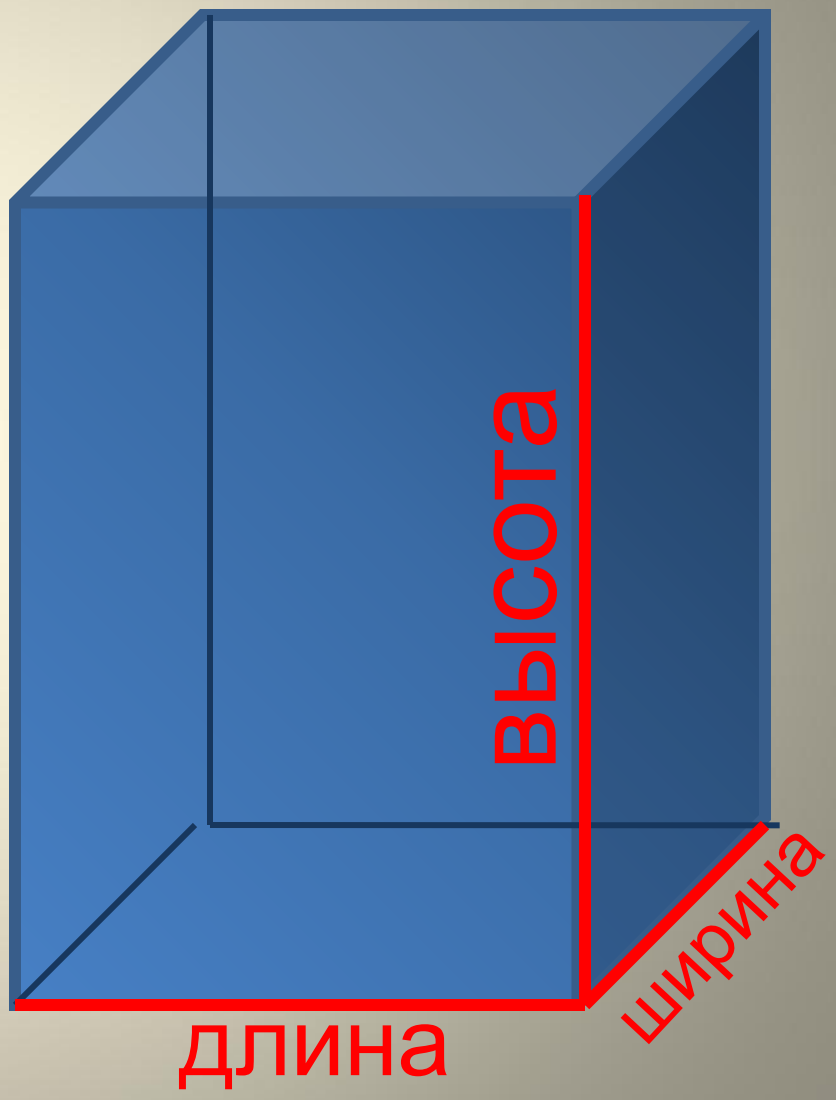

- Измерения прямоугольного параллелепипеда – это длины трех ребер, исходящих из одной вершины

Куб

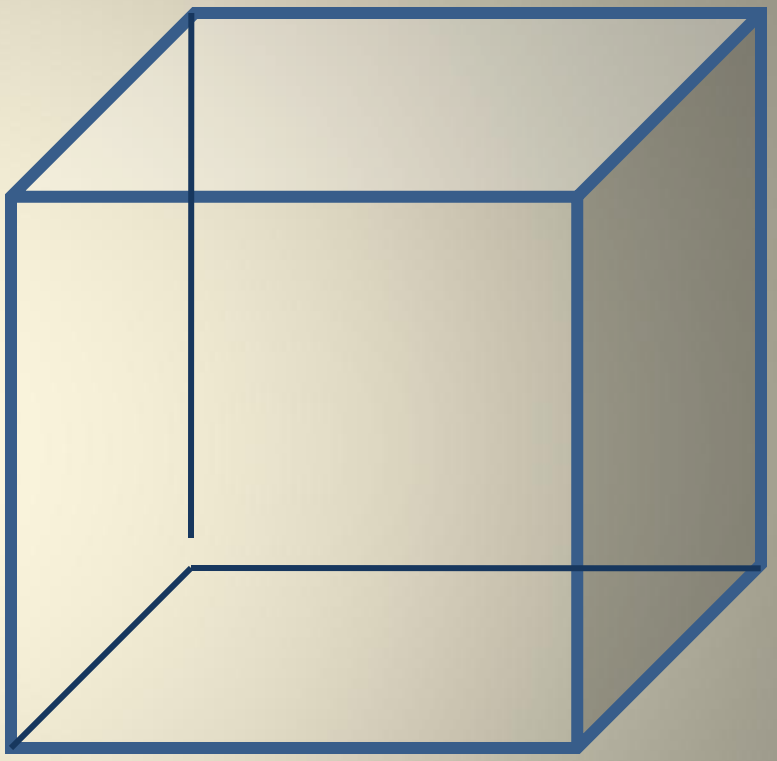

- Куб – это прямоугольный параллелепипед, у которого все три измерения равны.

Изображение прямоугольного параллелепипеда

Куб

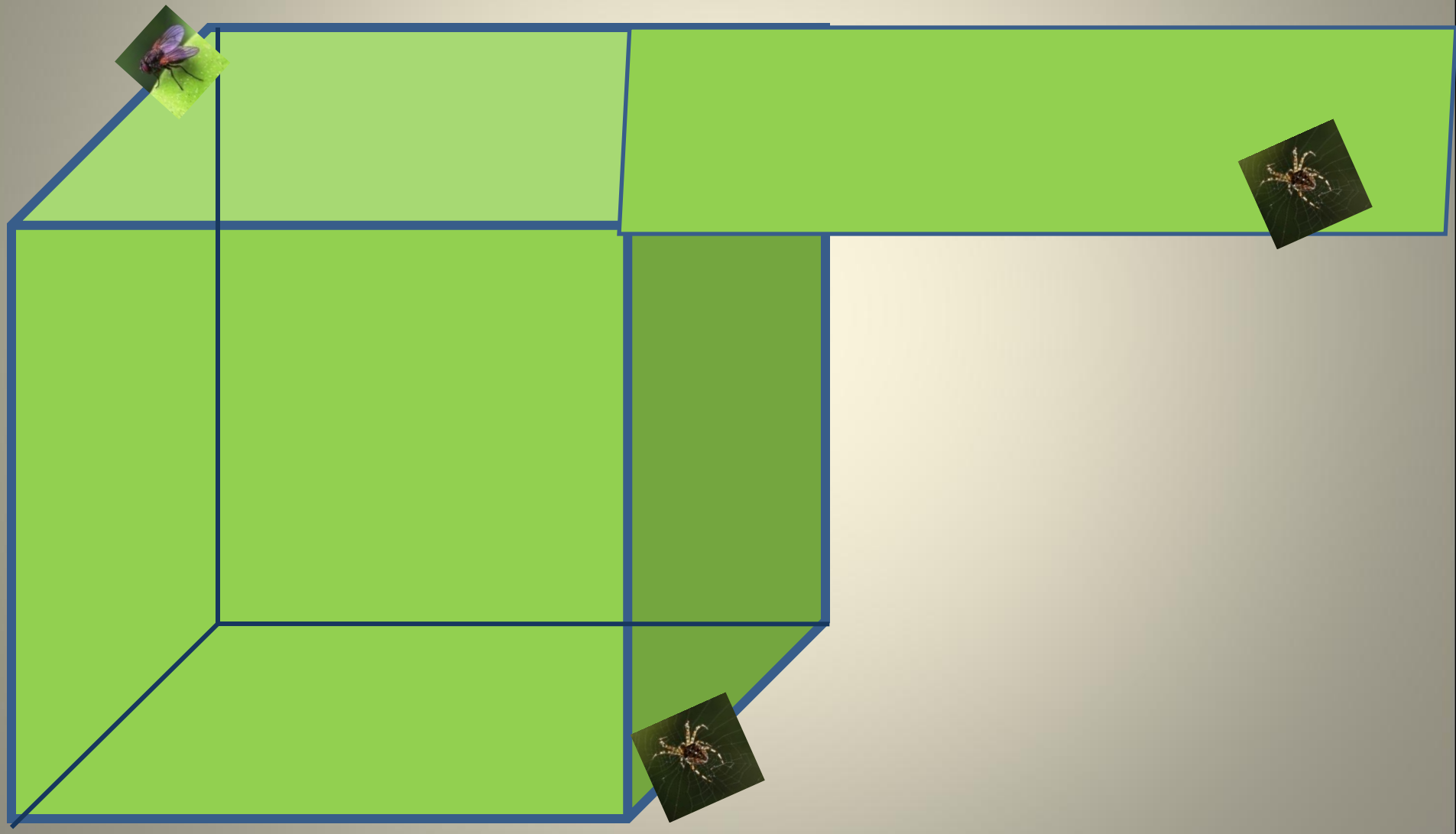

Куб

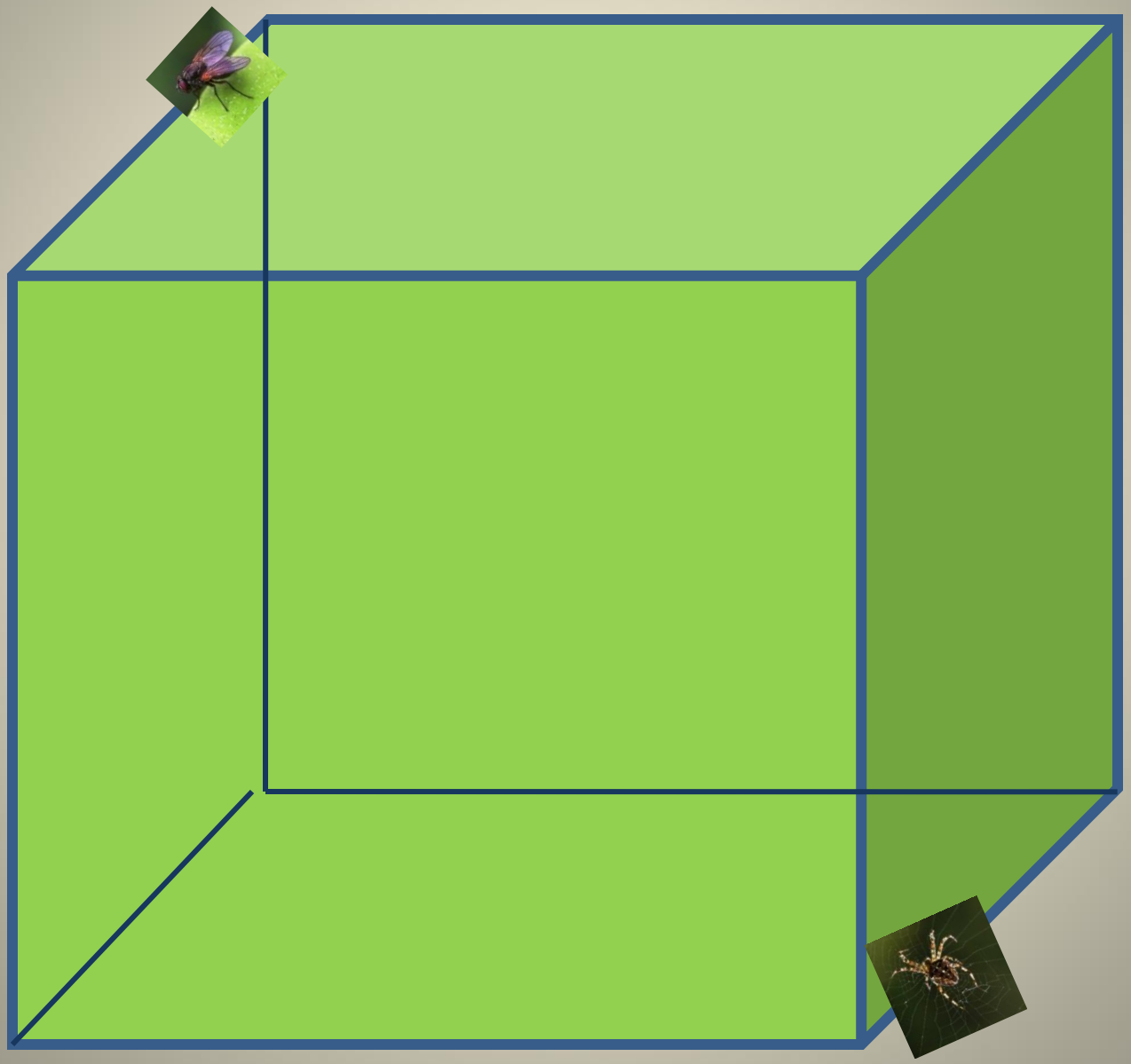

Развертка прямоугольного параллелепипеда

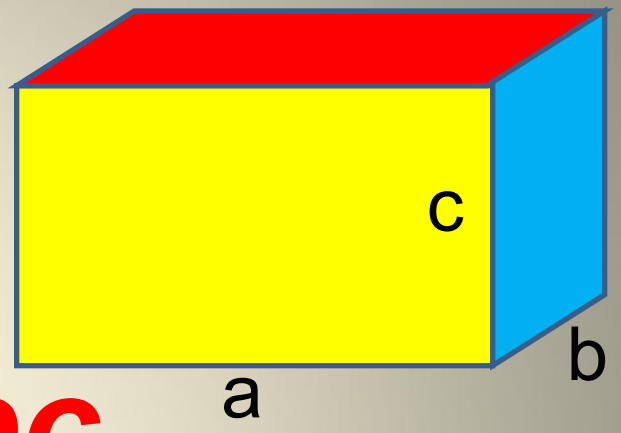

$$S = 2ab + 2ac + 2bc$$

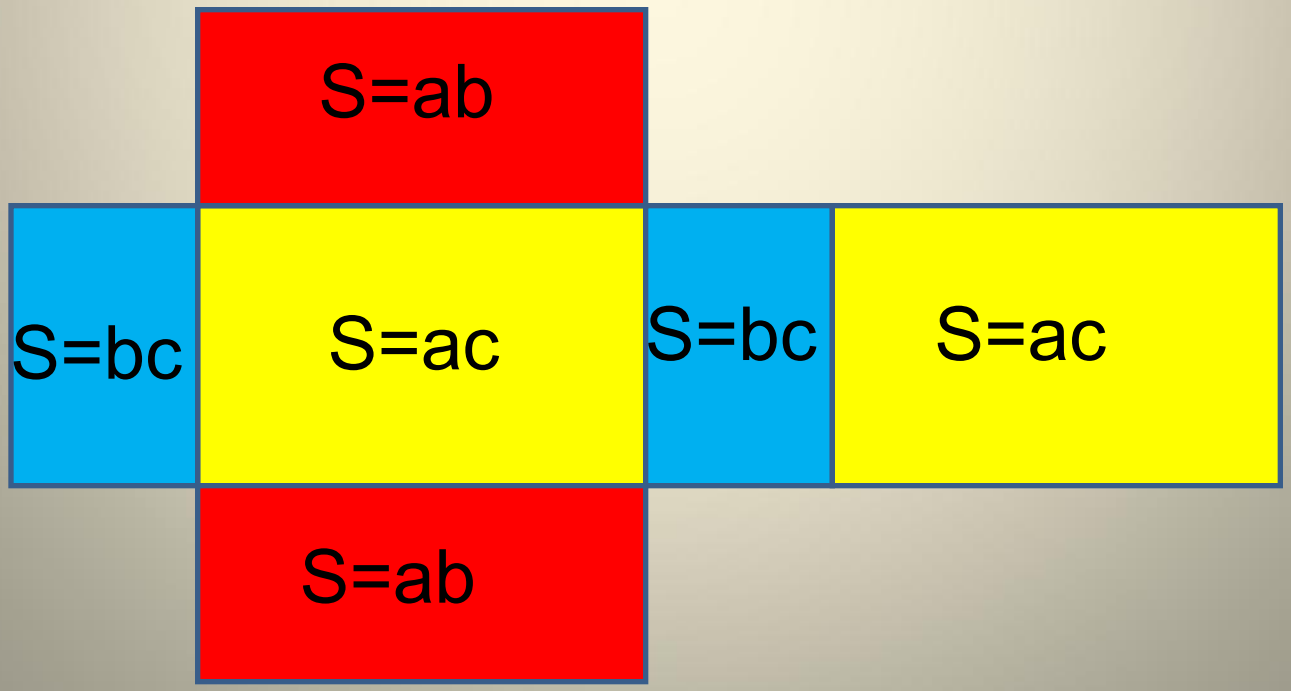

Развертка куба

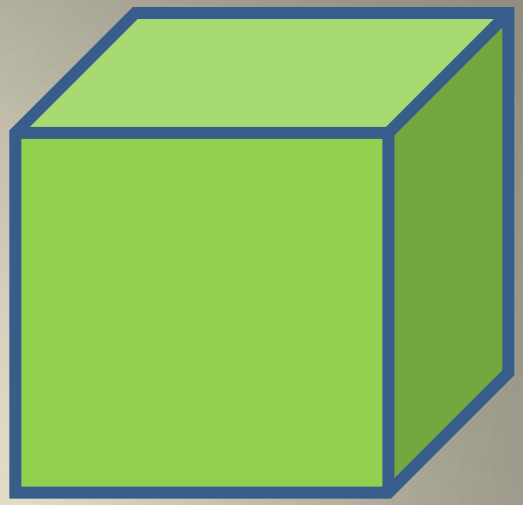

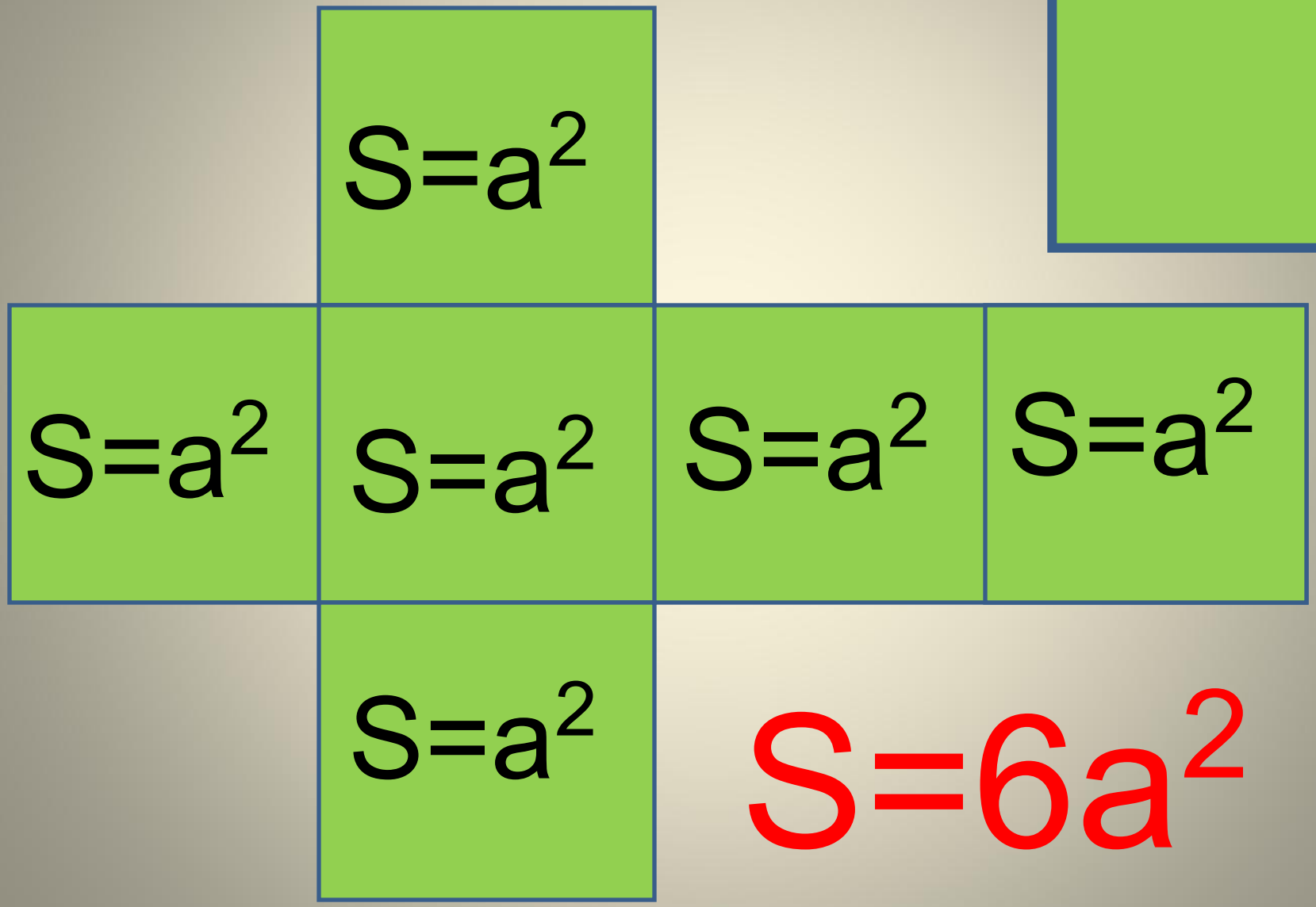

$$S=6a^2$$

Объем прямоугольного параллелепипеда.

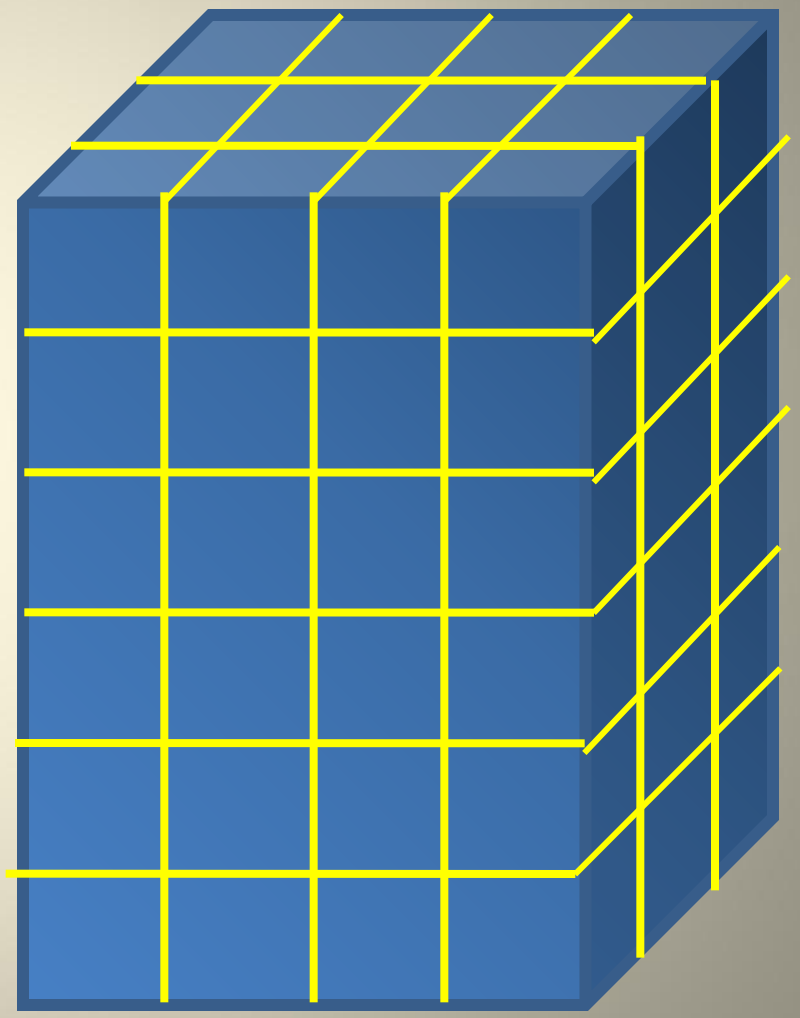

Прямоугольный параллелепипед с измерениями 6 см, 4 см и 3 см, изготовленный из деревянного бруска, покрасили синей краской, а затем распилили на одинаковые кубики с ребром 1 см. Сколько среди них таких, у которых

- Окрашено 3 грани? 8
- Окрашено только 2 грани? 28
- Окрашена только 1 грань? 28
- Не окрашено ни одной грани? 8

Объем прямоугольного параллелепипеда.

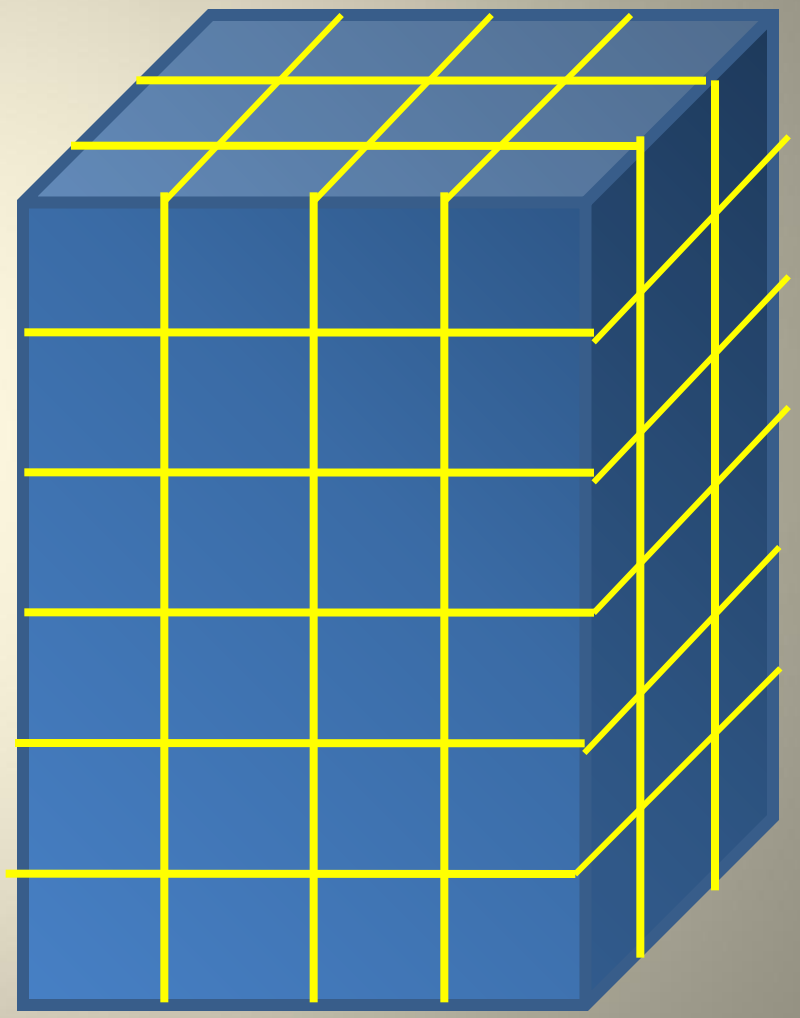

- Число всех кубиков со стороной 1 см, на которые был разрезан прямоугольный параллелепипед – это его объем, выраженный в кубических сантиметрах (см^3).

Объем прямоугольного параллелепипеда.

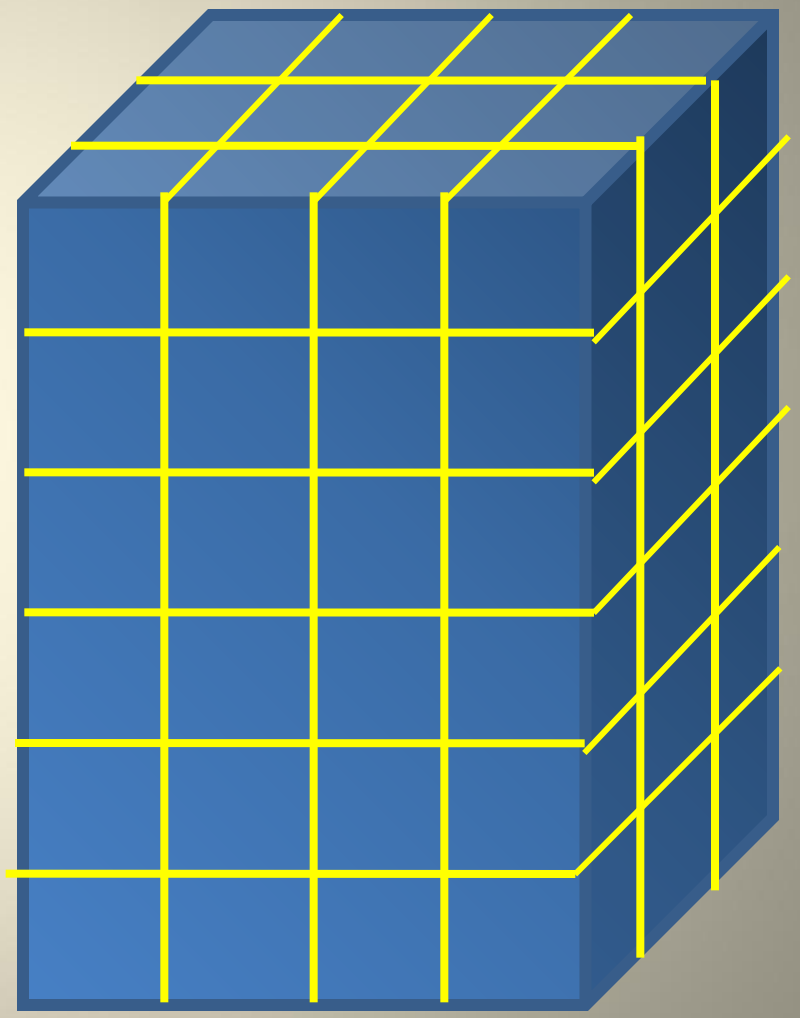

$$V = a \cdot b \cdot c$$

$$V = S \cdot h$$

Объем куба.

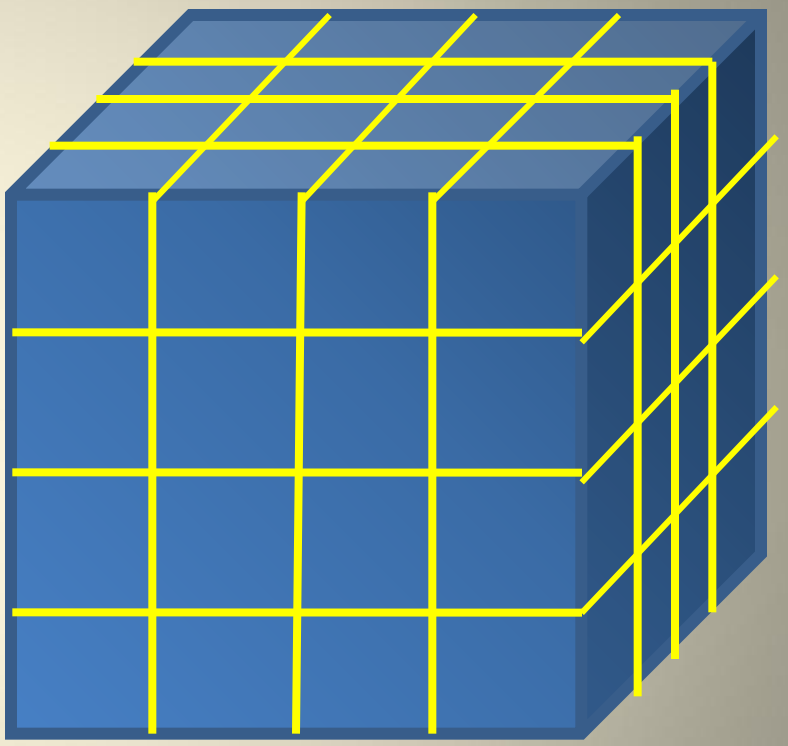

$$V = a \cdot a \cdot a$$

$$V = a^3$$