Прибавляем
к
числам 7, 8, 9 число 7.

21 апреля.

Классная работа.

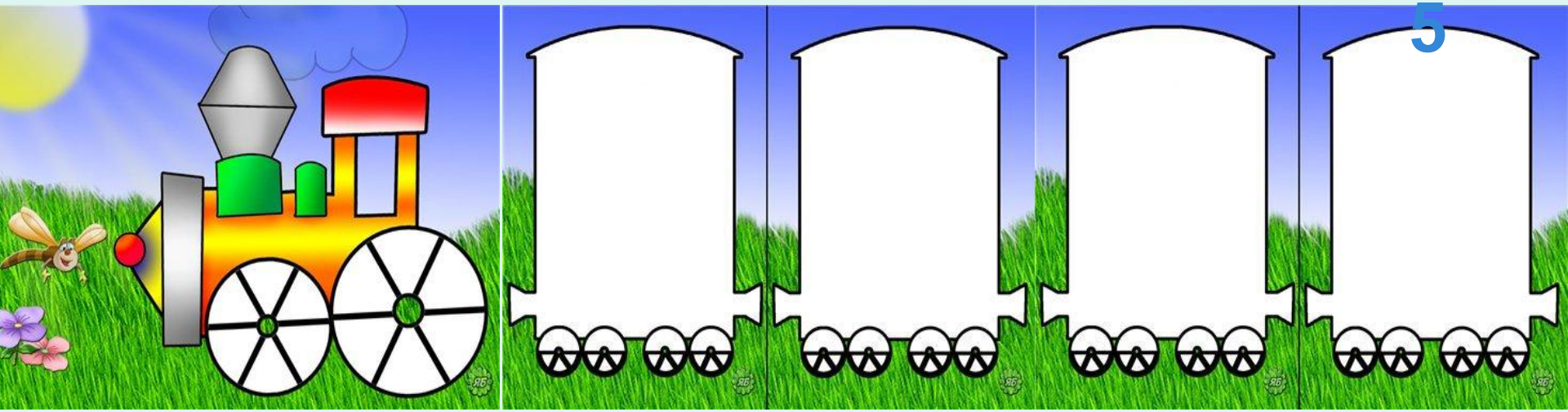

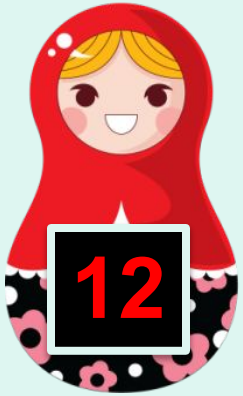

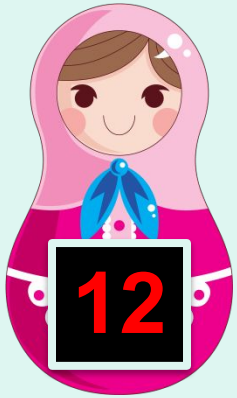

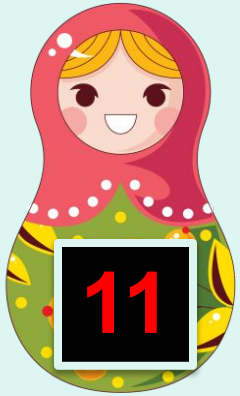

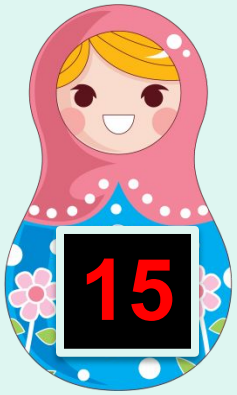

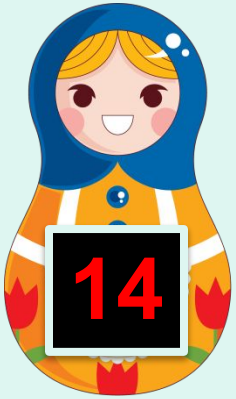

77 88 99 77 88 99 77 88 9

9+2

7+5

8+4

9+5

Реши пример, найди матрёшку с правильным ответом, наведи курсор на неё и щёлкни.

9+3 7+6 8+6 9+2

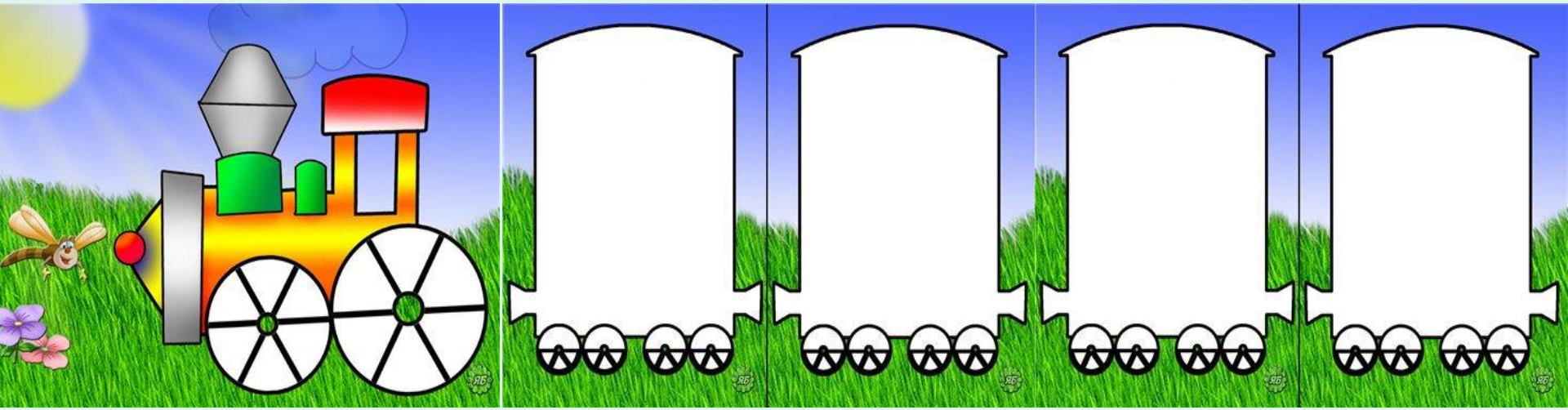

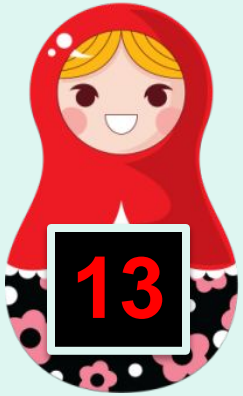

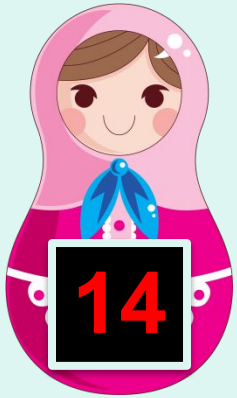

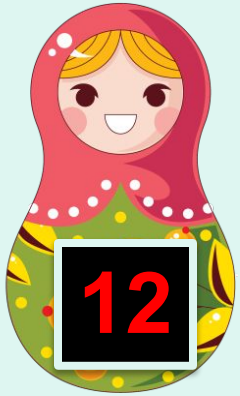

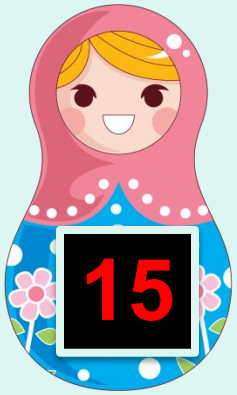

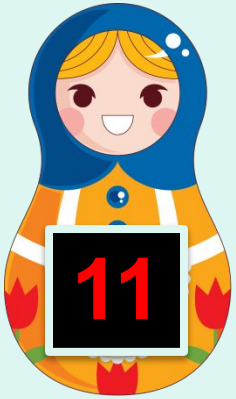

Реши пример, найди матрёшку с правильным ответом, наведи курсор на неё и щёлкни.

9+6 7+4 8+5 9+5

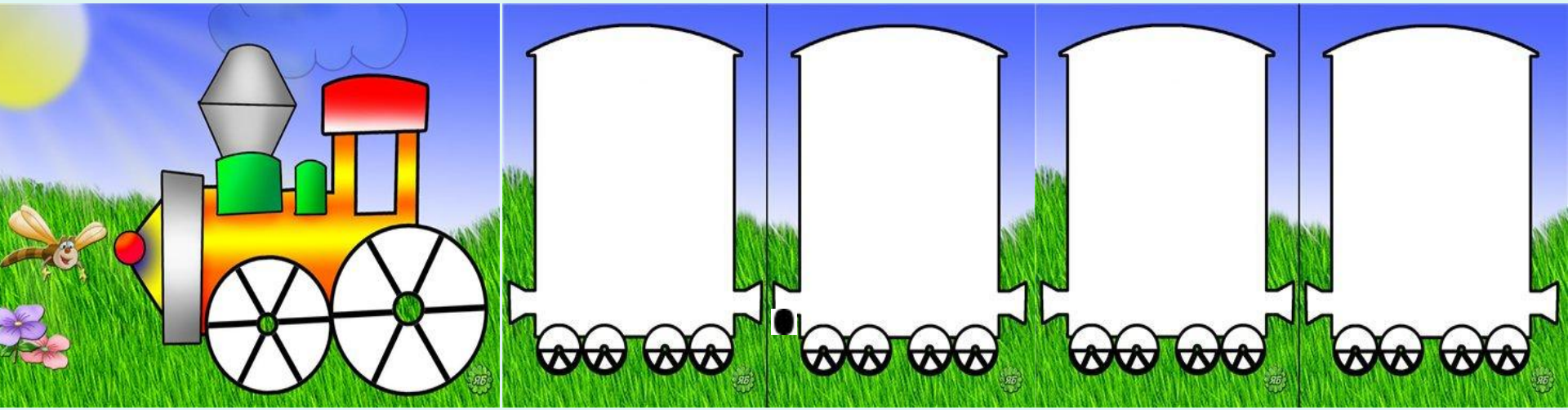

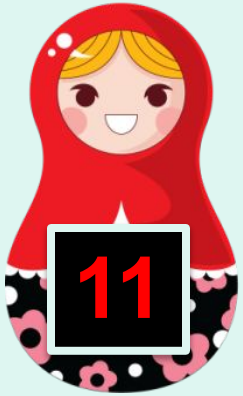

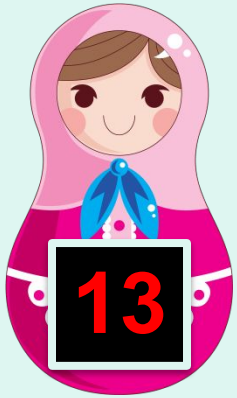

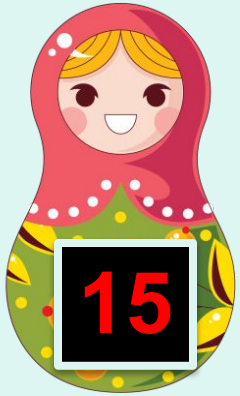

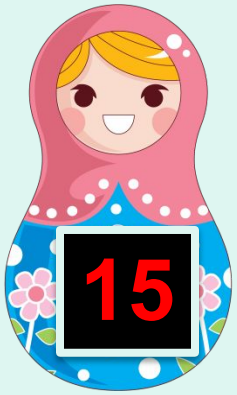

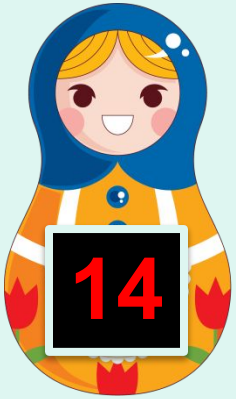

Запиши примеры, заполнив пропуски.
№ 1

7 = 3 +	8 + + 3 = 13	5 + + 9 = 19
6 = 4 +	9 + + 5 = 15	7 + + 4 = 14
9 = 5 +	7 + + 1 = 11	6 + + 2 = 12

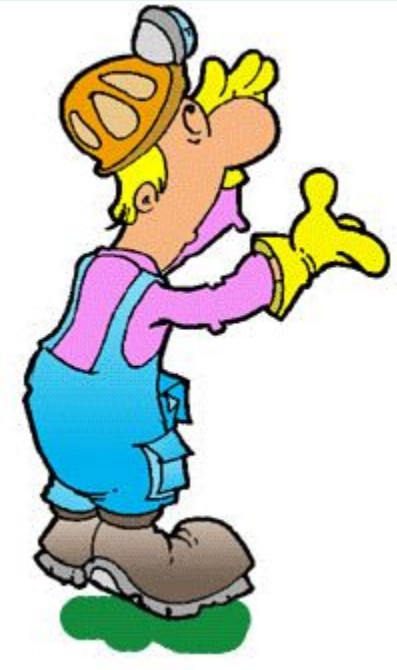

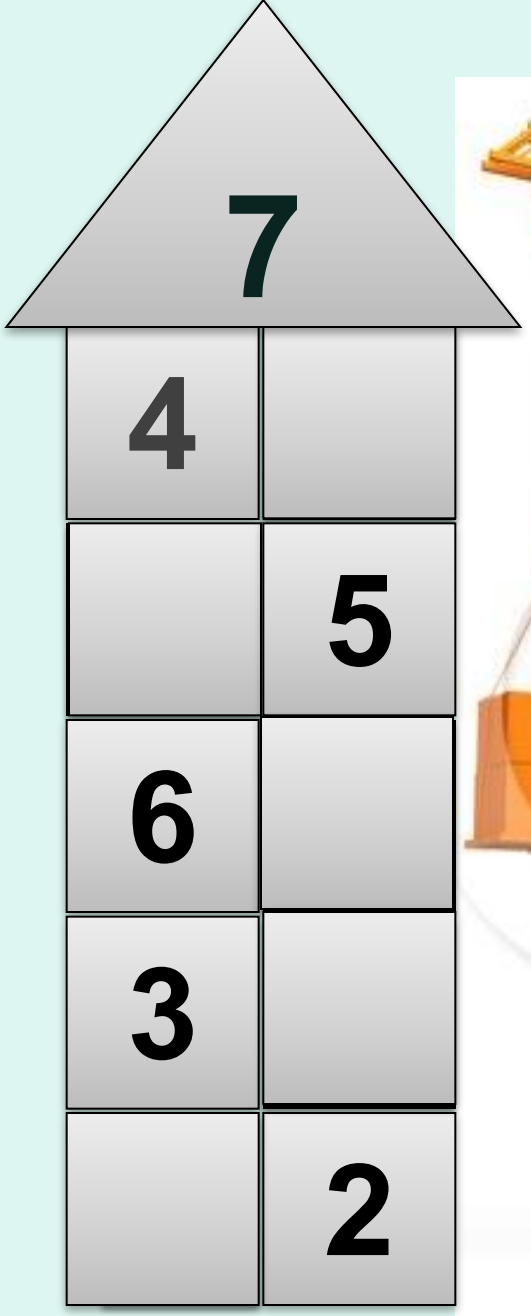

Вспомни состав чисел 7, 8, 9.
(вспомни состав числа, наведи курсор на соседнее окошко и щёлкни на него)

7
4
5
6
3
2

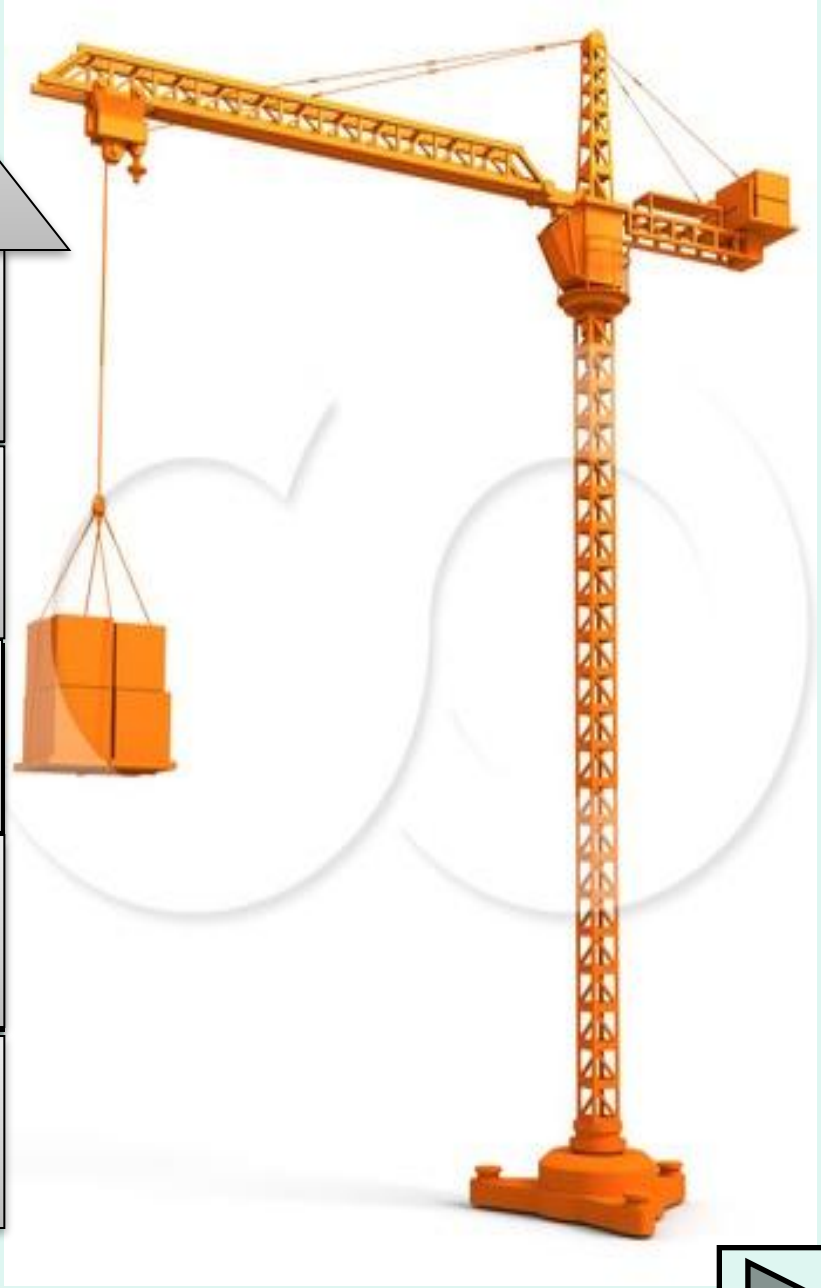

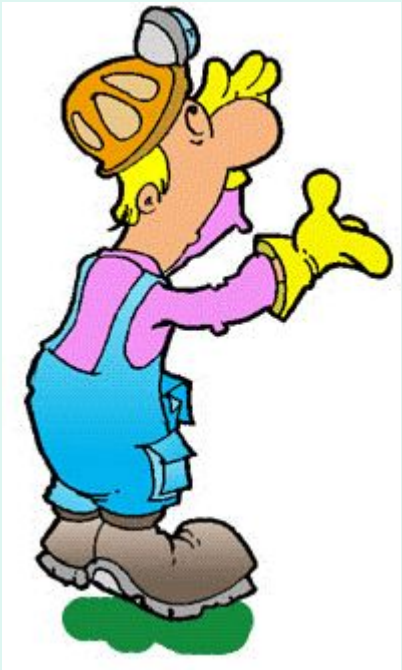

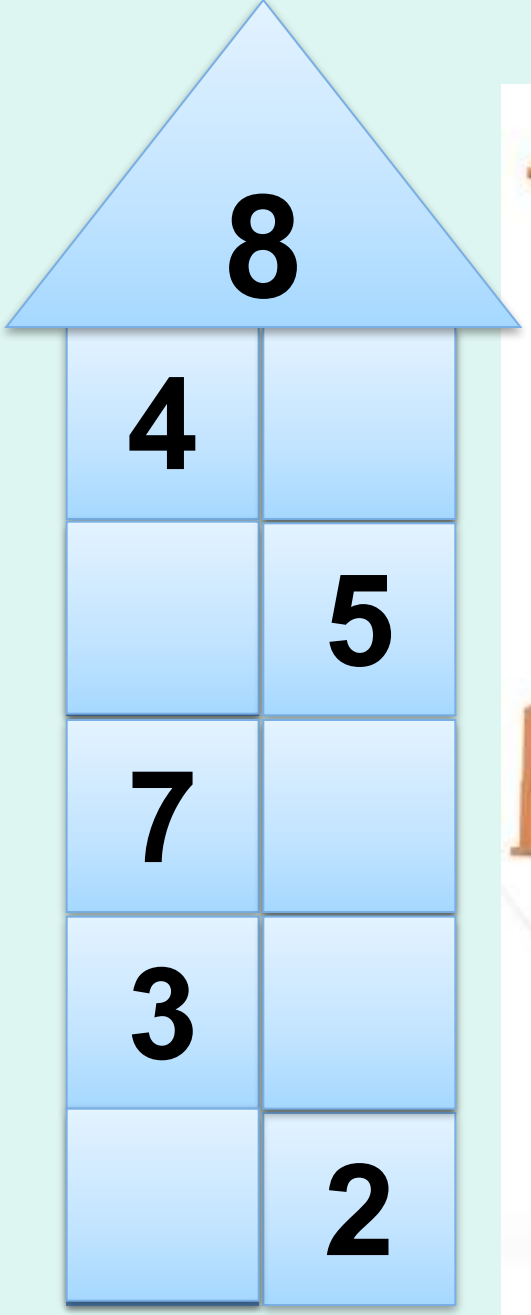
8
4
5
7
3
2

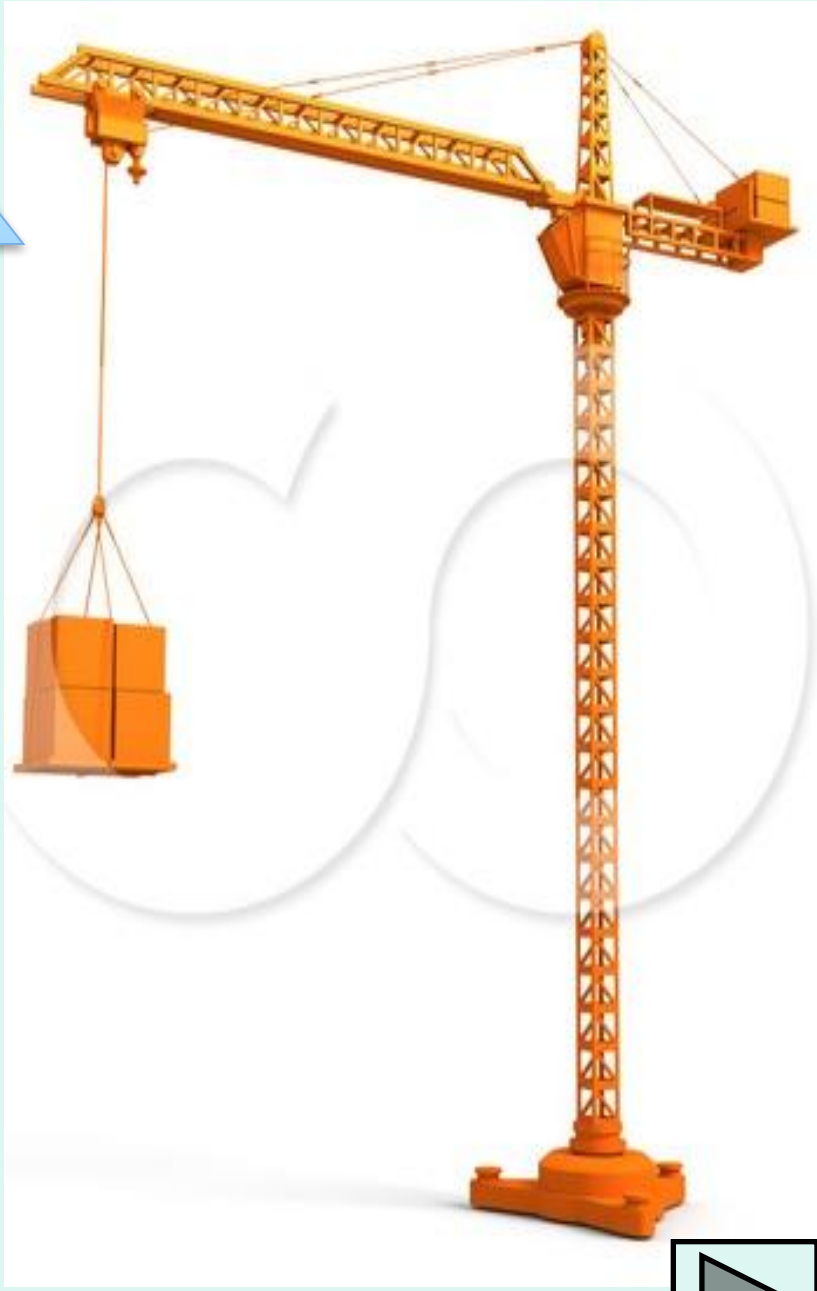

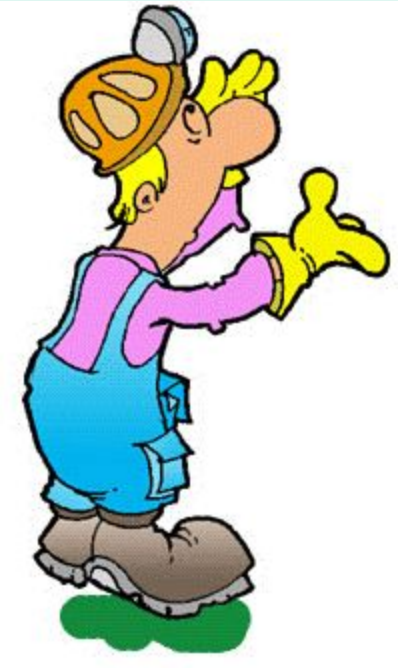

9	
4	
	5
8	
3	
	7

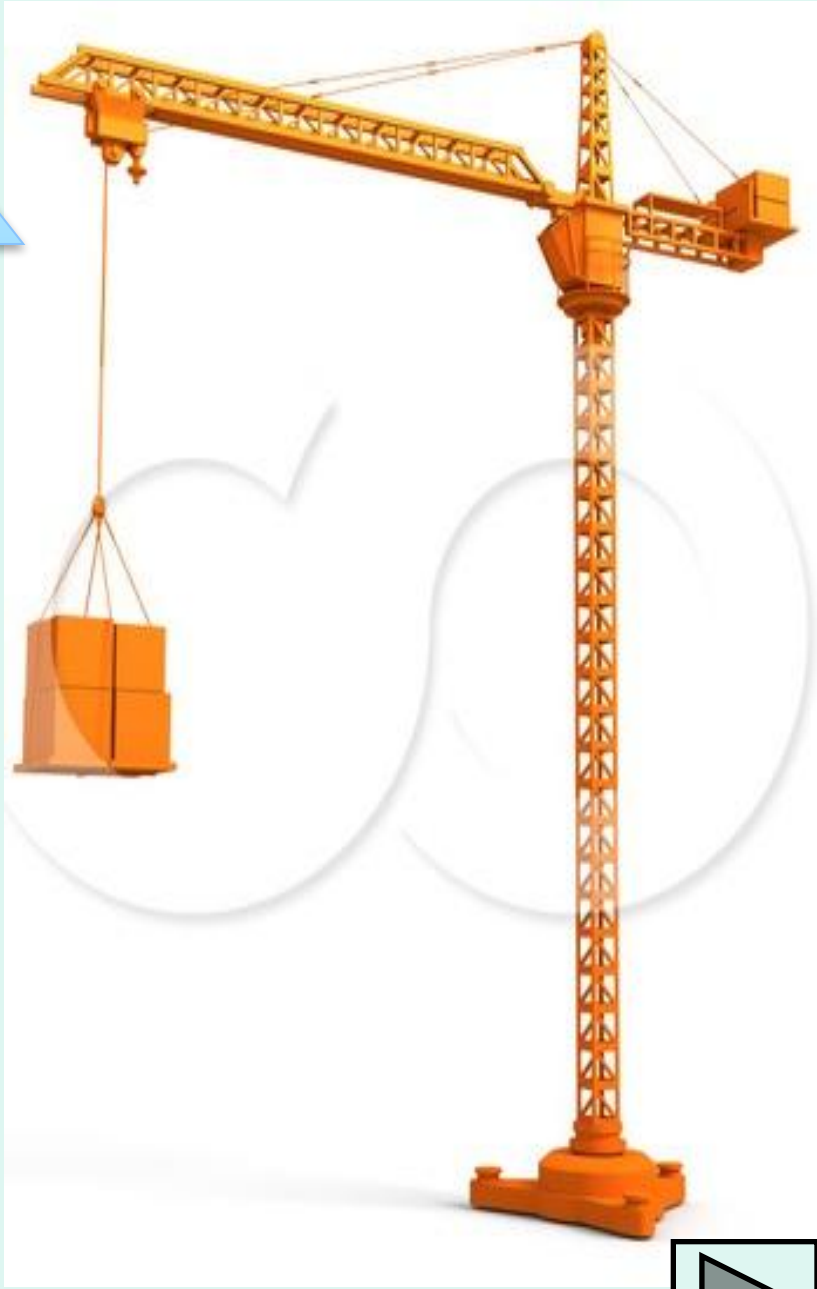

Выполни сложение с объяснением и запиши в тетрадь №2

Запомни

8 + 7 = 8 + 2 +5 =15

9 + 7 = 9 + 1 +6 =16

7 + 7 = 9 + 1 +7 =17

Реши задачу № 3

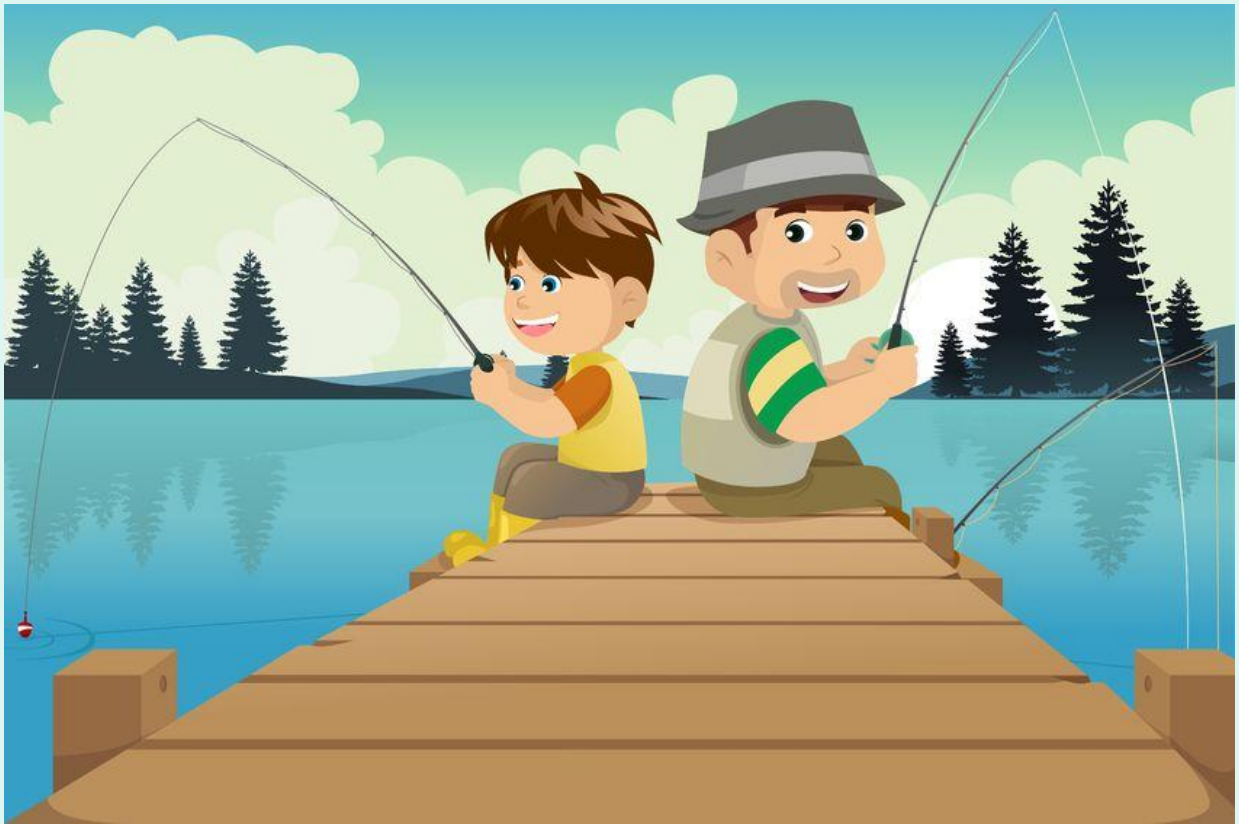

Ваня поймал 7 рыбок, а Коля на 2 рыбки меньше. Сколько рыбок поймали мальчики?