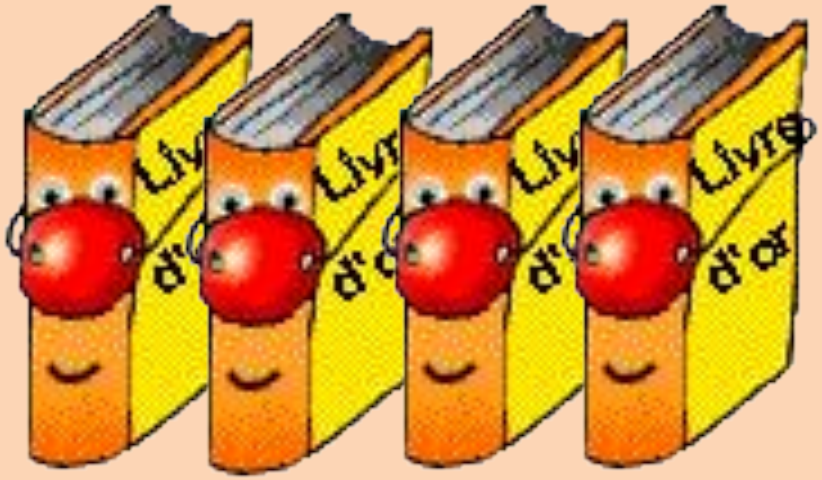

1.

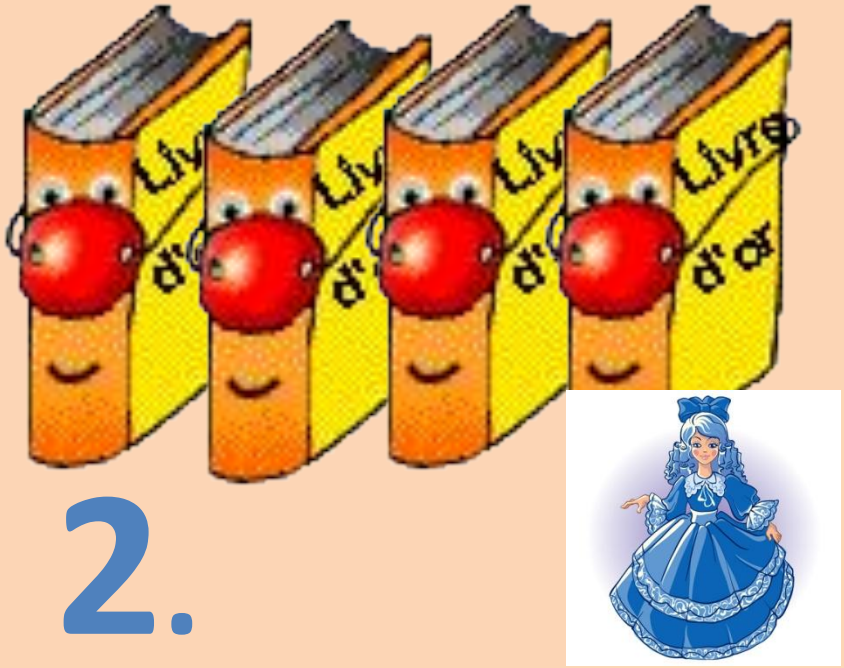

2.

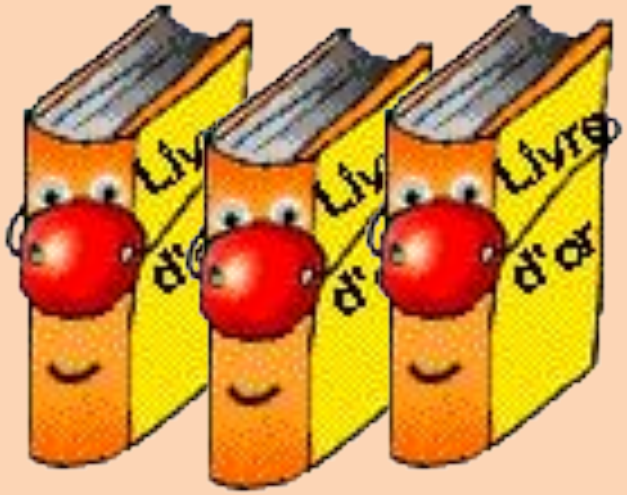

3.

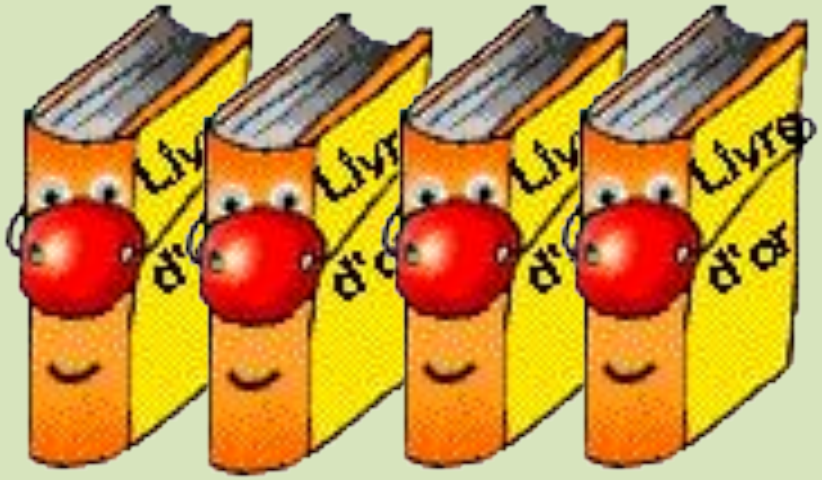

1.

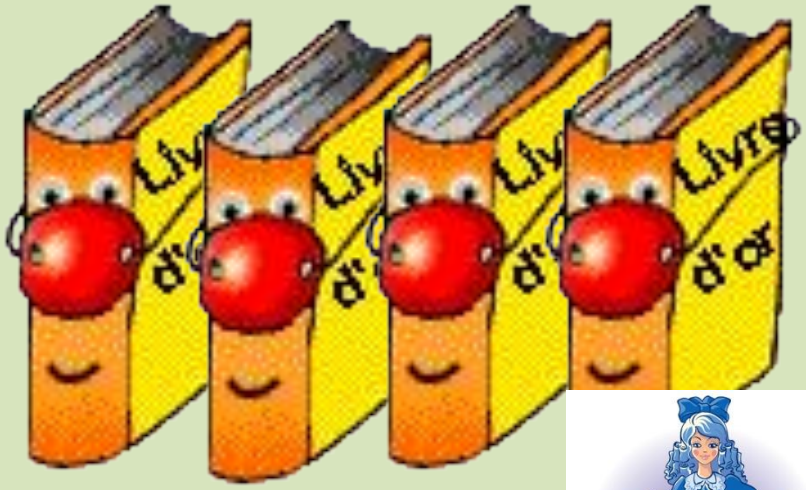

2.

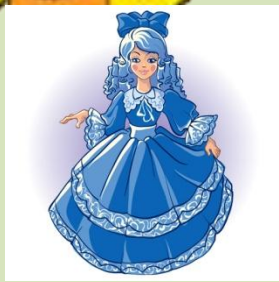

?

3.

Условие - то, что известно.

Требование - то, о чём спрашивается; то, что нужно найти.

Решение – математическое действие

В прятки играли 6 детей. Из них 4 мальчика и 2 девочки.

В прятки играли 4 мальчика и 2 девочки. Сколько детей играли в прятки?

Задание №1

На одной полке стоит 6 книг, а на другой 3 книги. Сколько книг стоит на полках?

В пакете лежало 9 яблок. Из него взяли 3 яблока. Сколько яблок осталось в пакете?

Найди число карандашей в коробке после того, как к 4 лежащим в ней карандашам положили ещё 5 карандашей.

Задание №2

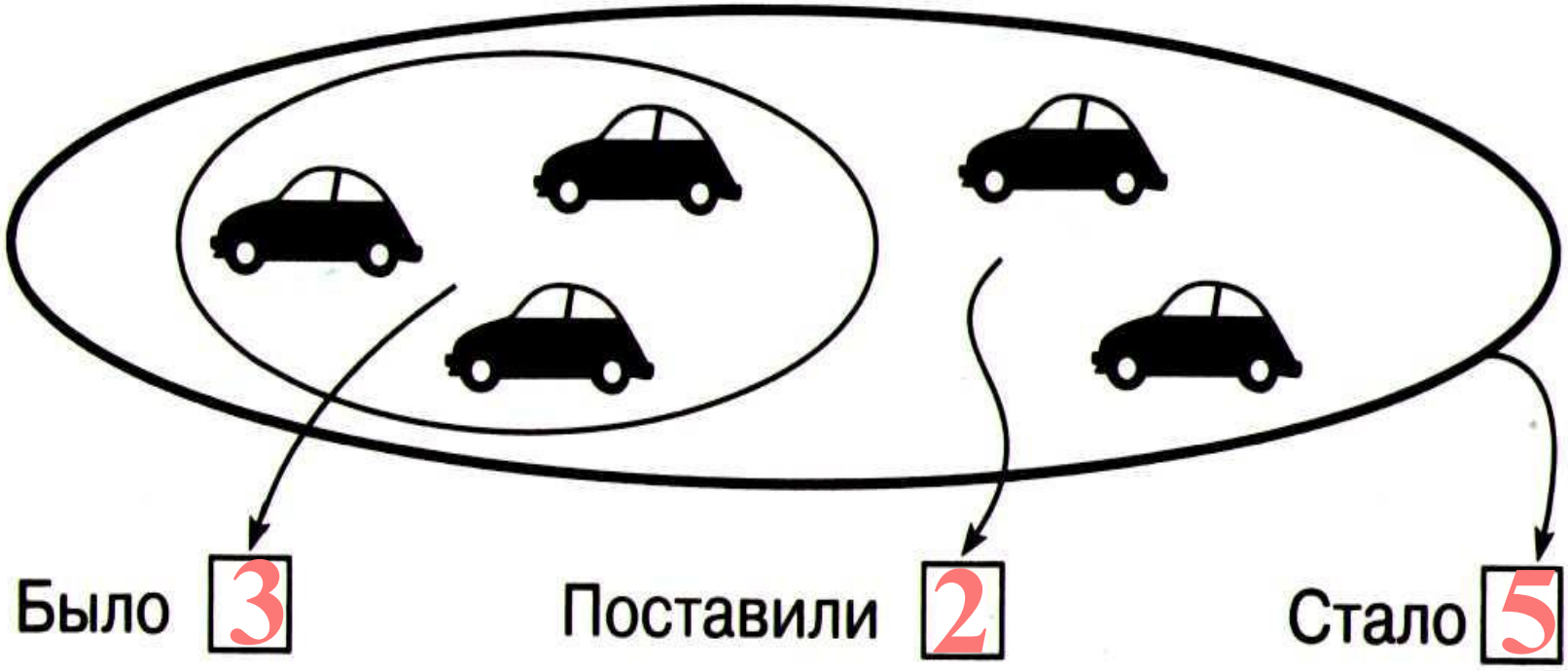

В гараже было 3 машины. Поставили ещё 2 машины. Сколько машин стало в гараже? Подпиши к рисунку условие и требование задачи.

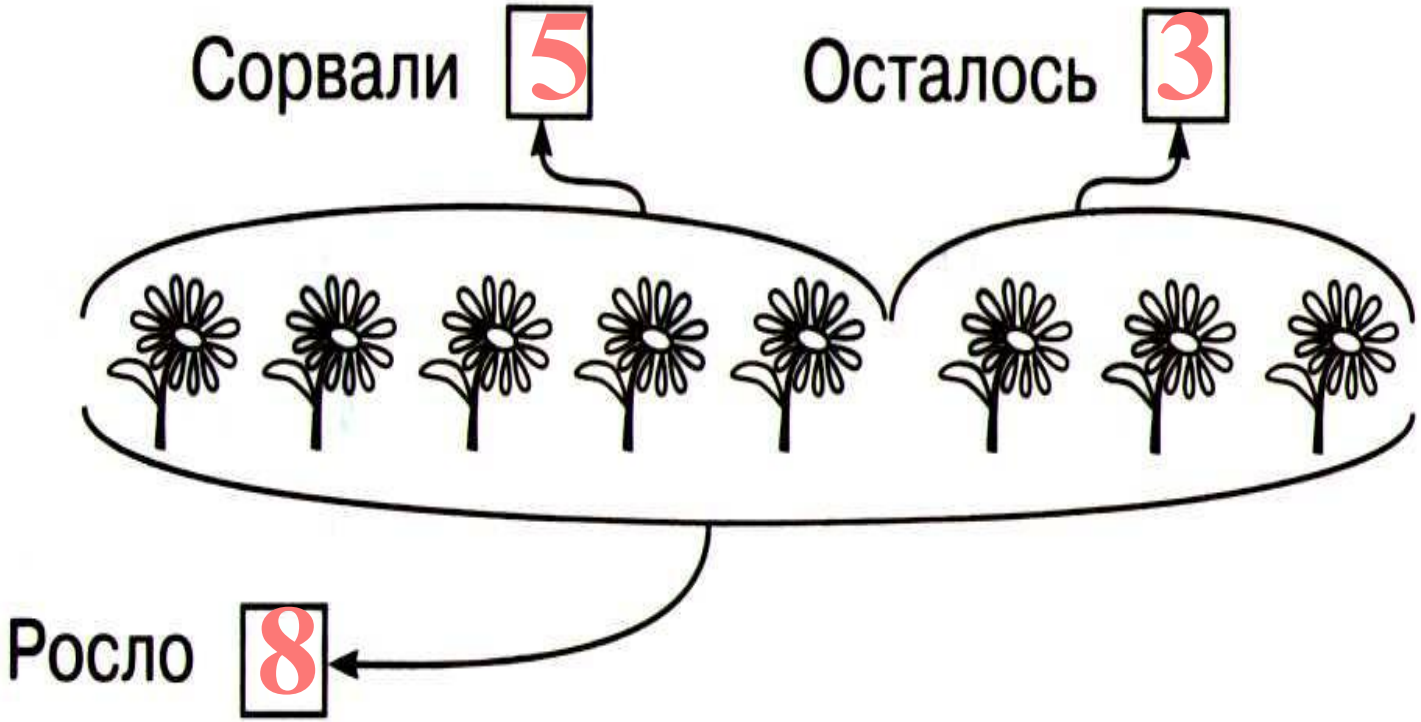

На клумбе росло 8 ромашек. 5 из них сорвали. Сколько ромашек осталось на клумбе? Подпиши к рисунку условие и требование задачи.

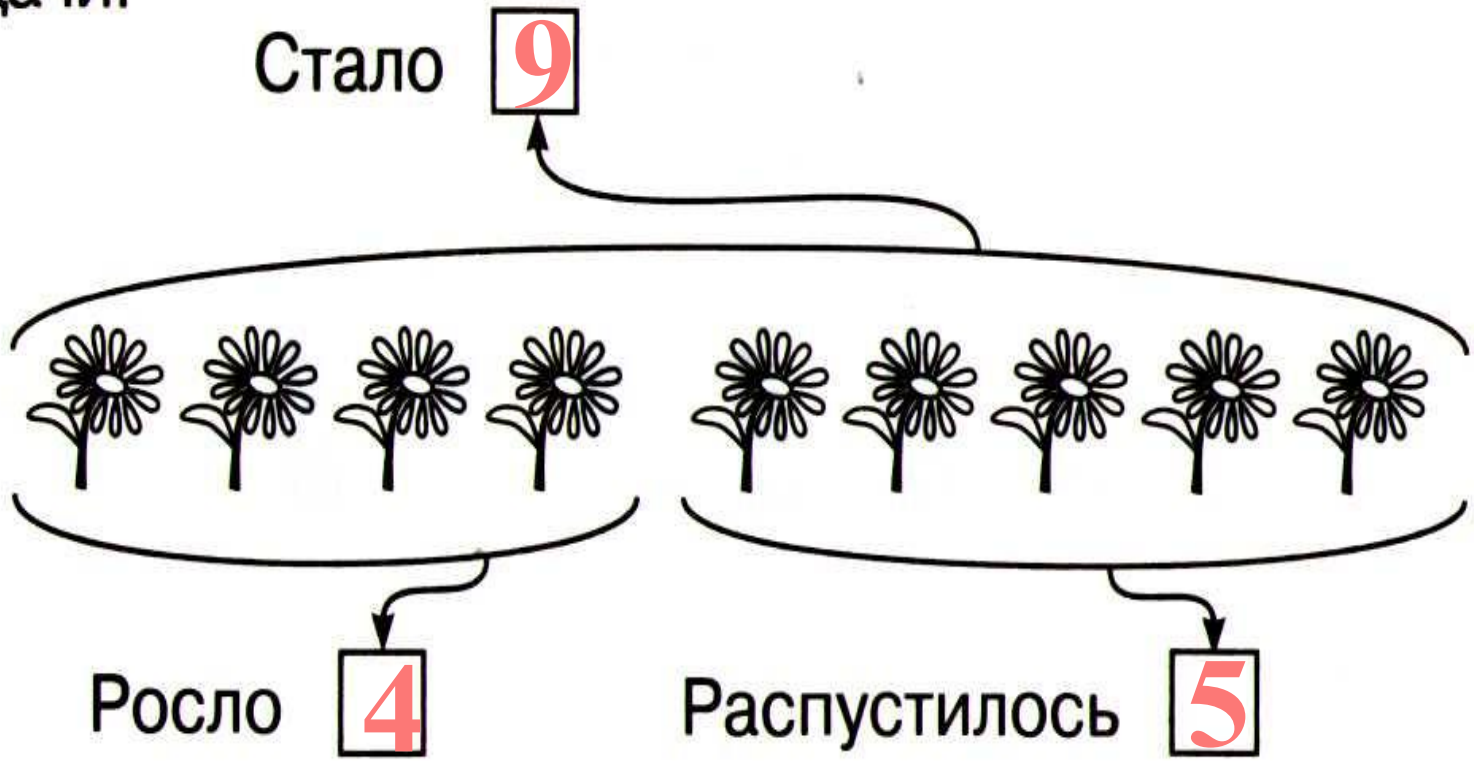

На клумбе росло 4 ромашки. Распустилось ещё 5 ромашек. Сколько ромашек стало на клумбе?

Подпиши к рисунку условие и требование задачи.

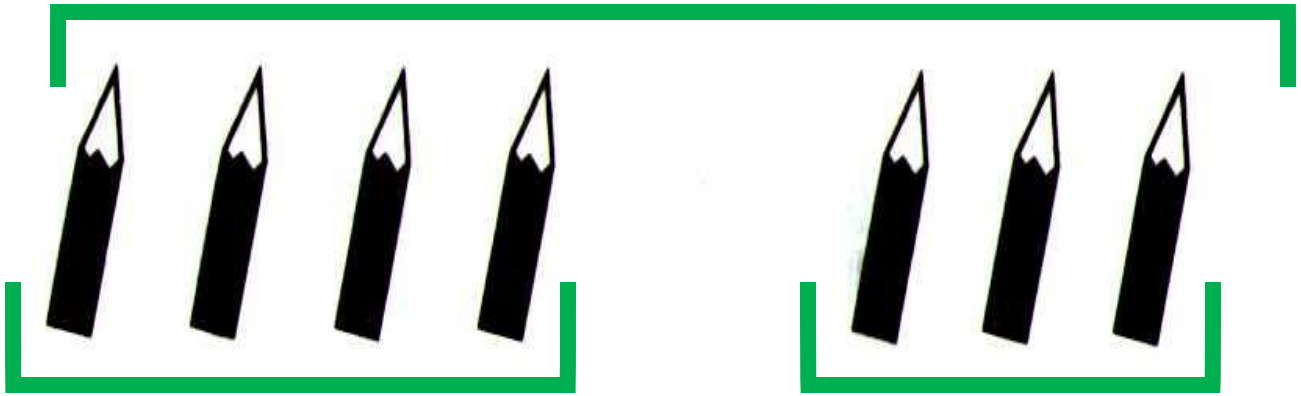

На столе было 4 карандаша. Положили ещё 3. Сколько карандашей стало на столе?

Достройй схему и подпиши к ней условие и требование задачи.

Стало 7

Было 4

Положили 3

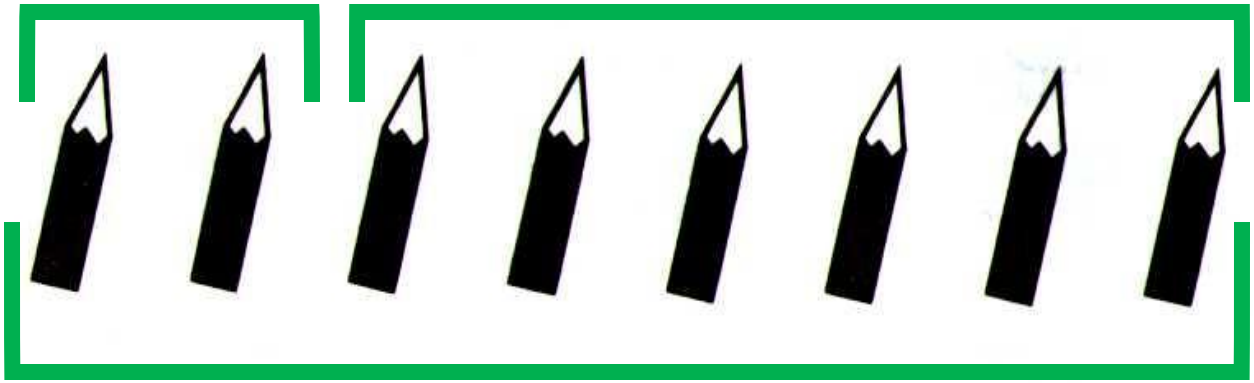

Из 8 карандашей, лежащих на столе, взяли 2. Сколько карандашей осталось на столе? Построй схему и подпиши к ней условие и требование задачи.

Взяли 2 Осталось 6

Было 8